Калейдоскоп геометричних перетворень

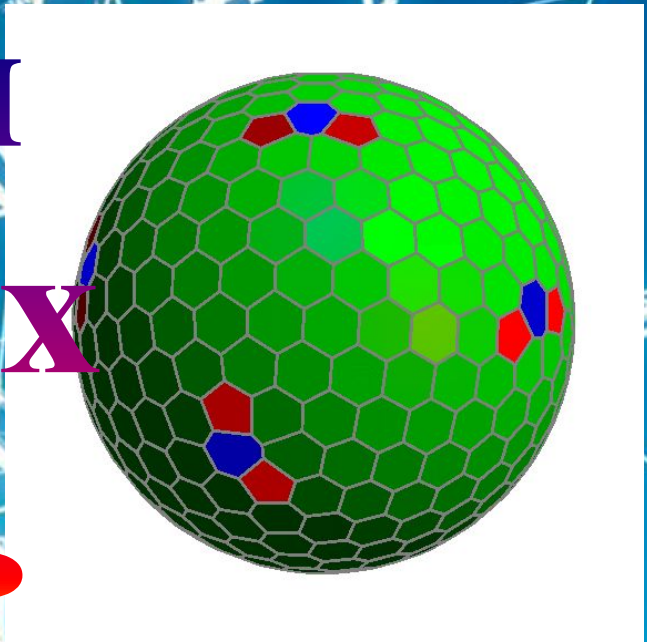

Навіщо нам потрібна математика?

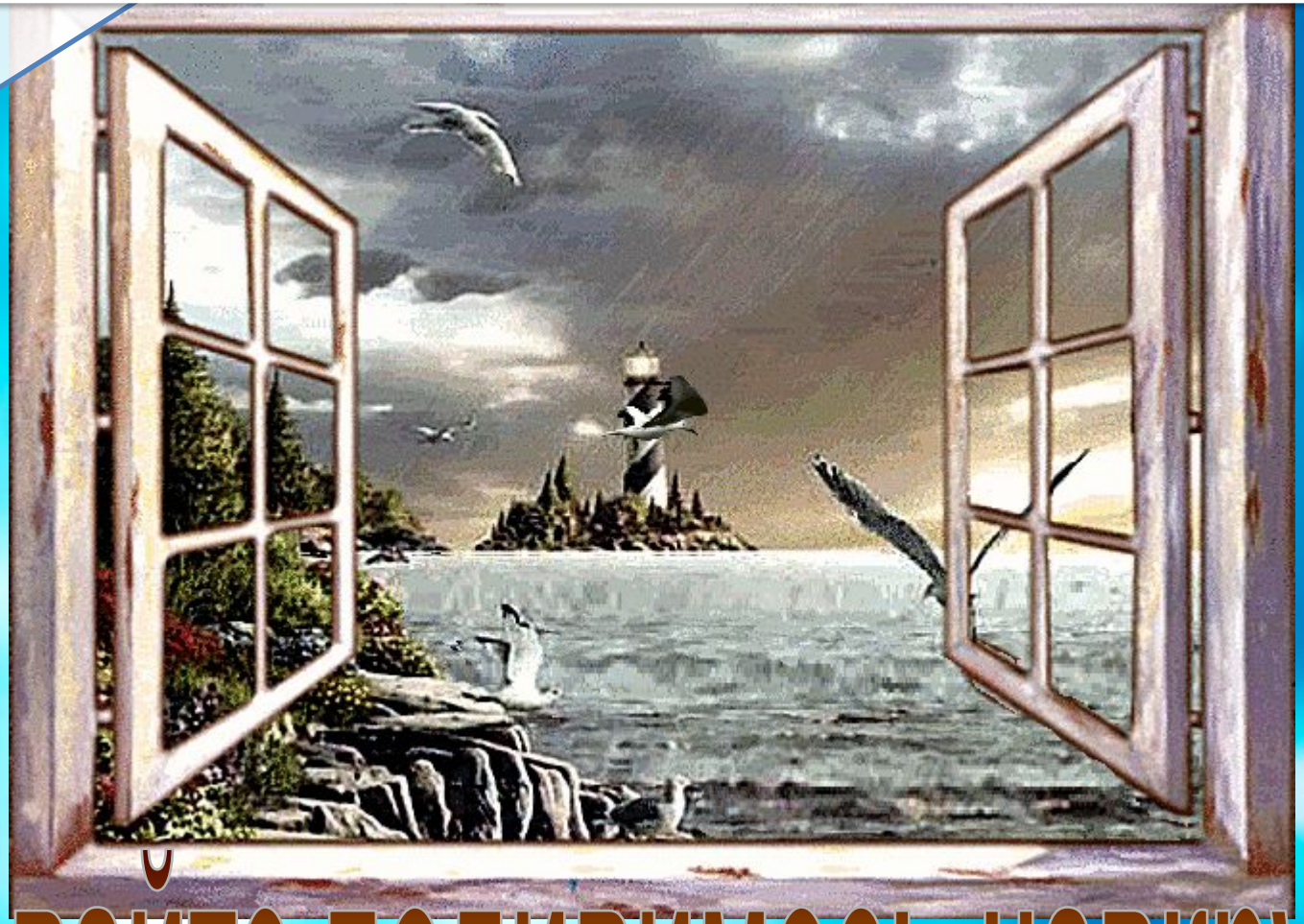

Давайте подивимось навкруги

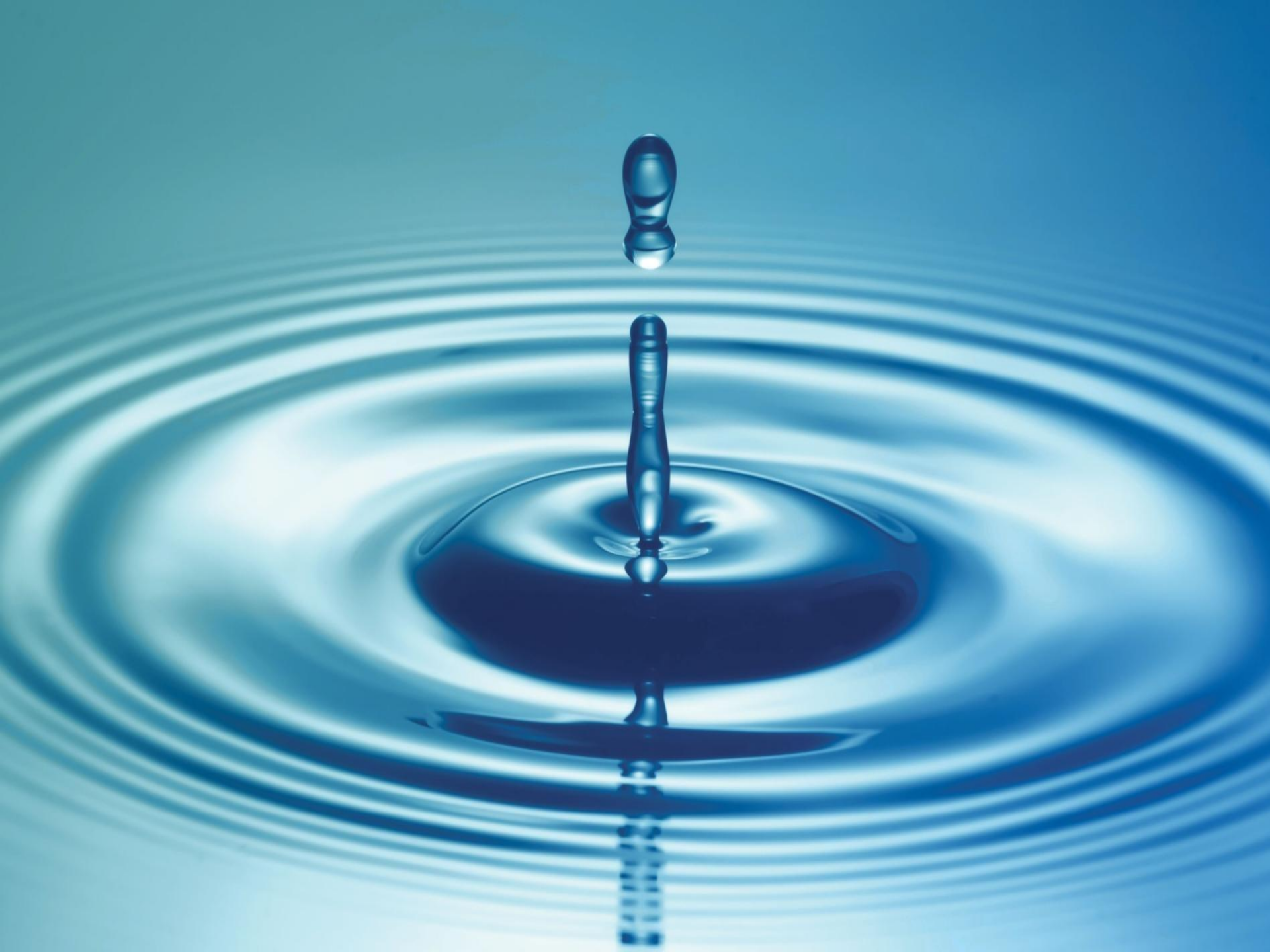

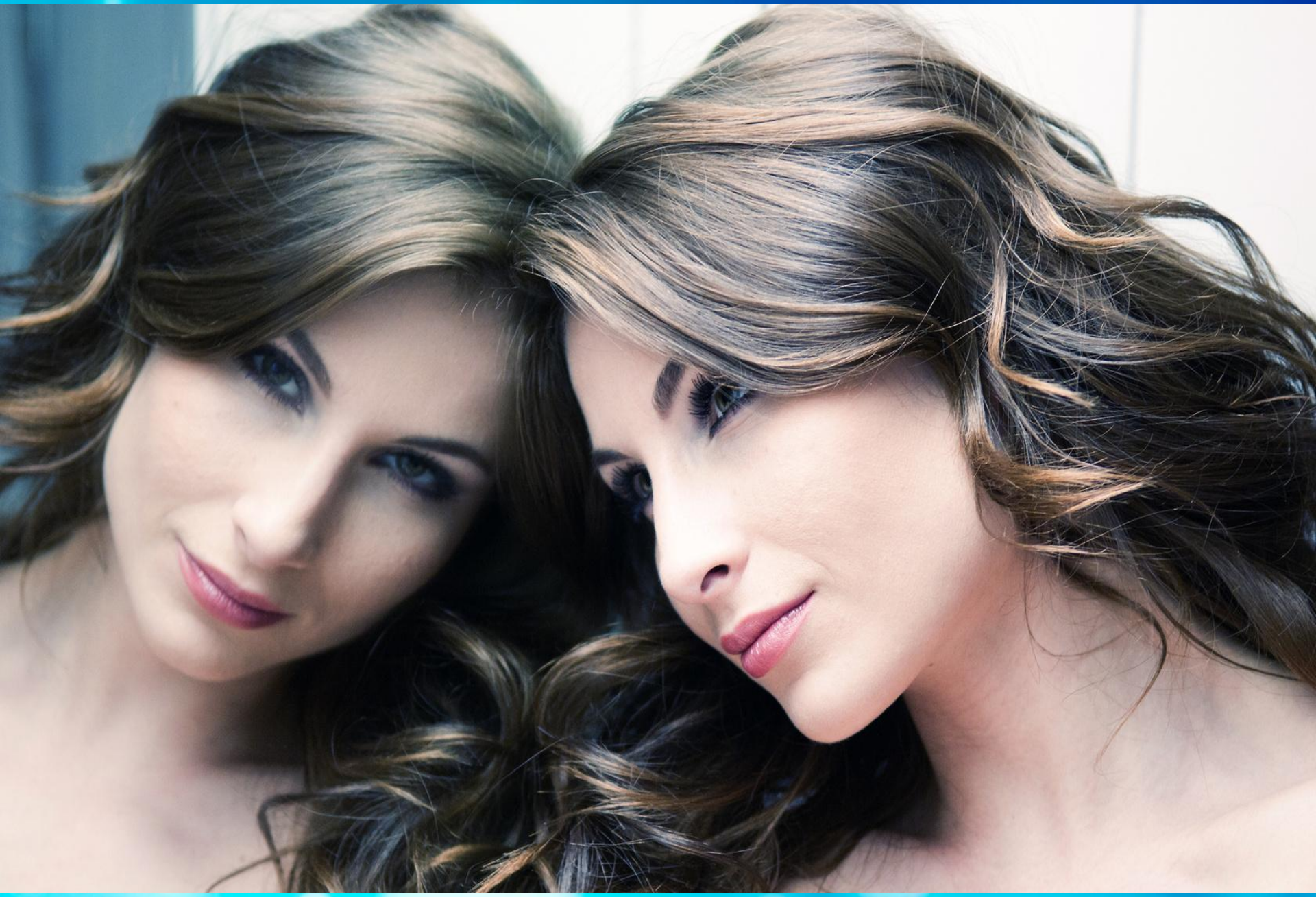

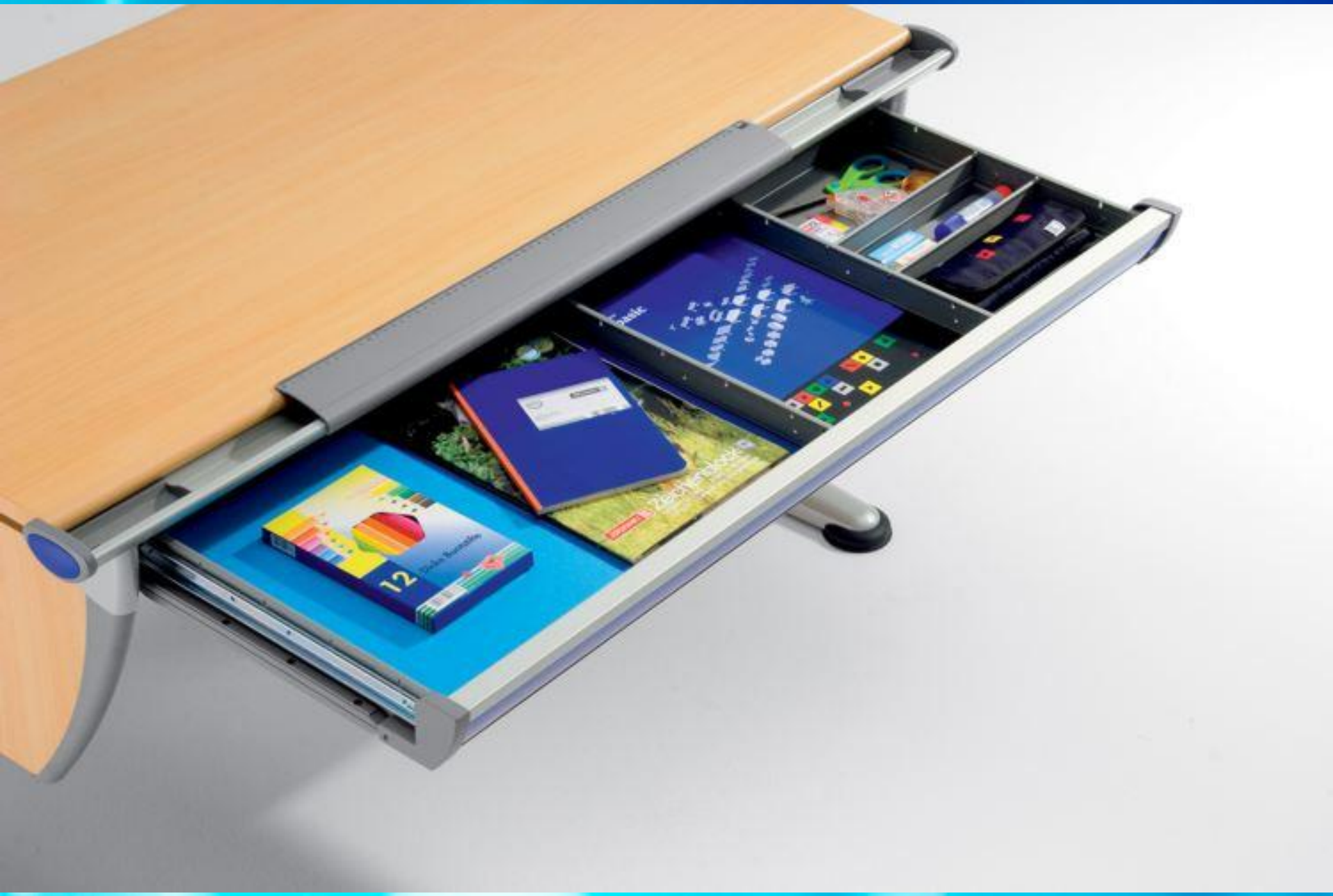

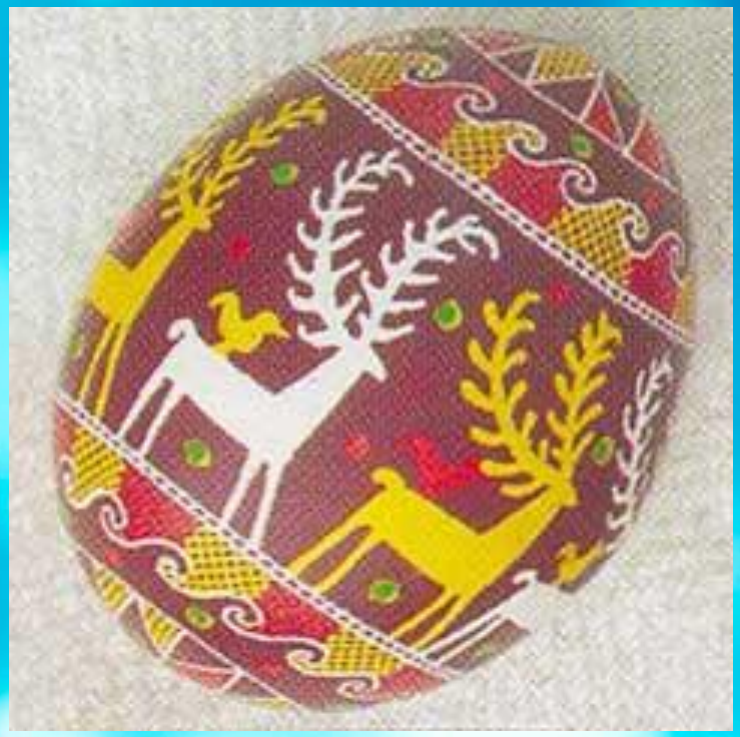

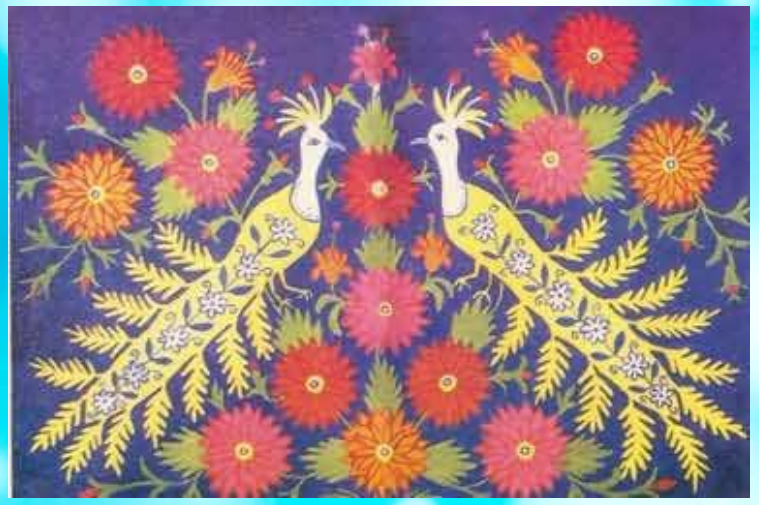

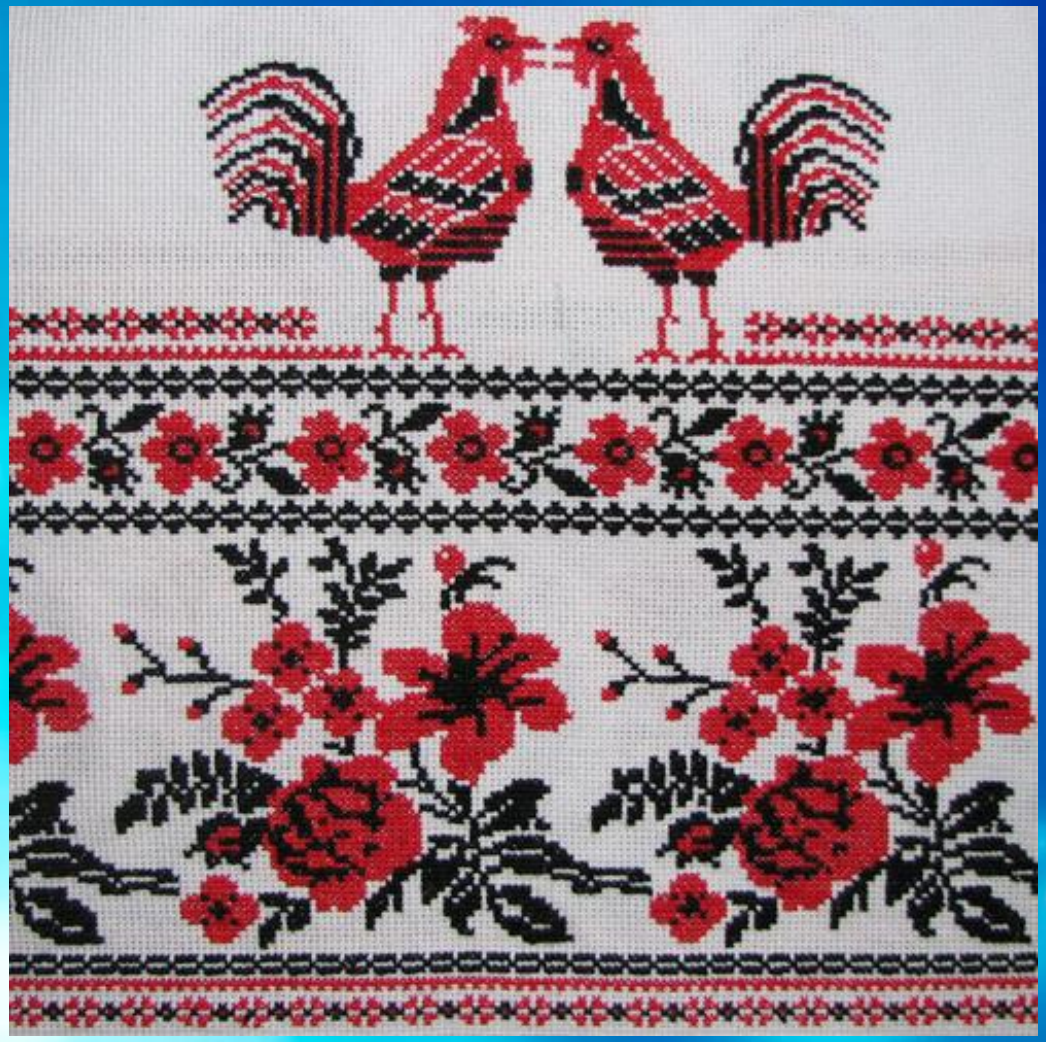

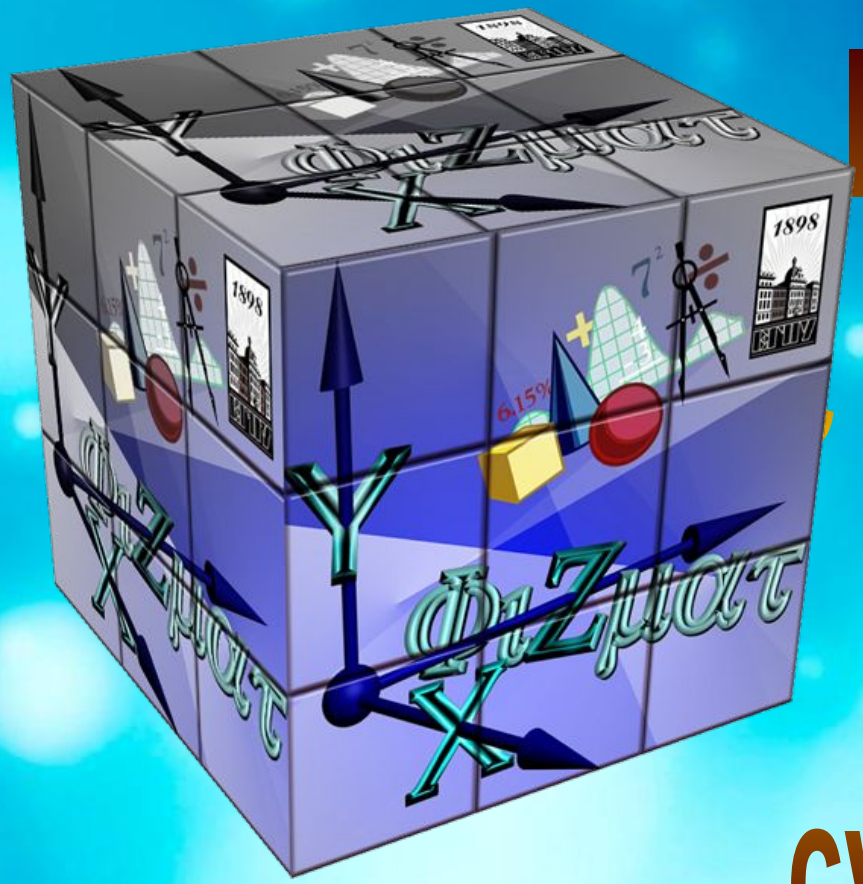

Ідея перетворення є однією з провідних ідей сучасної математики

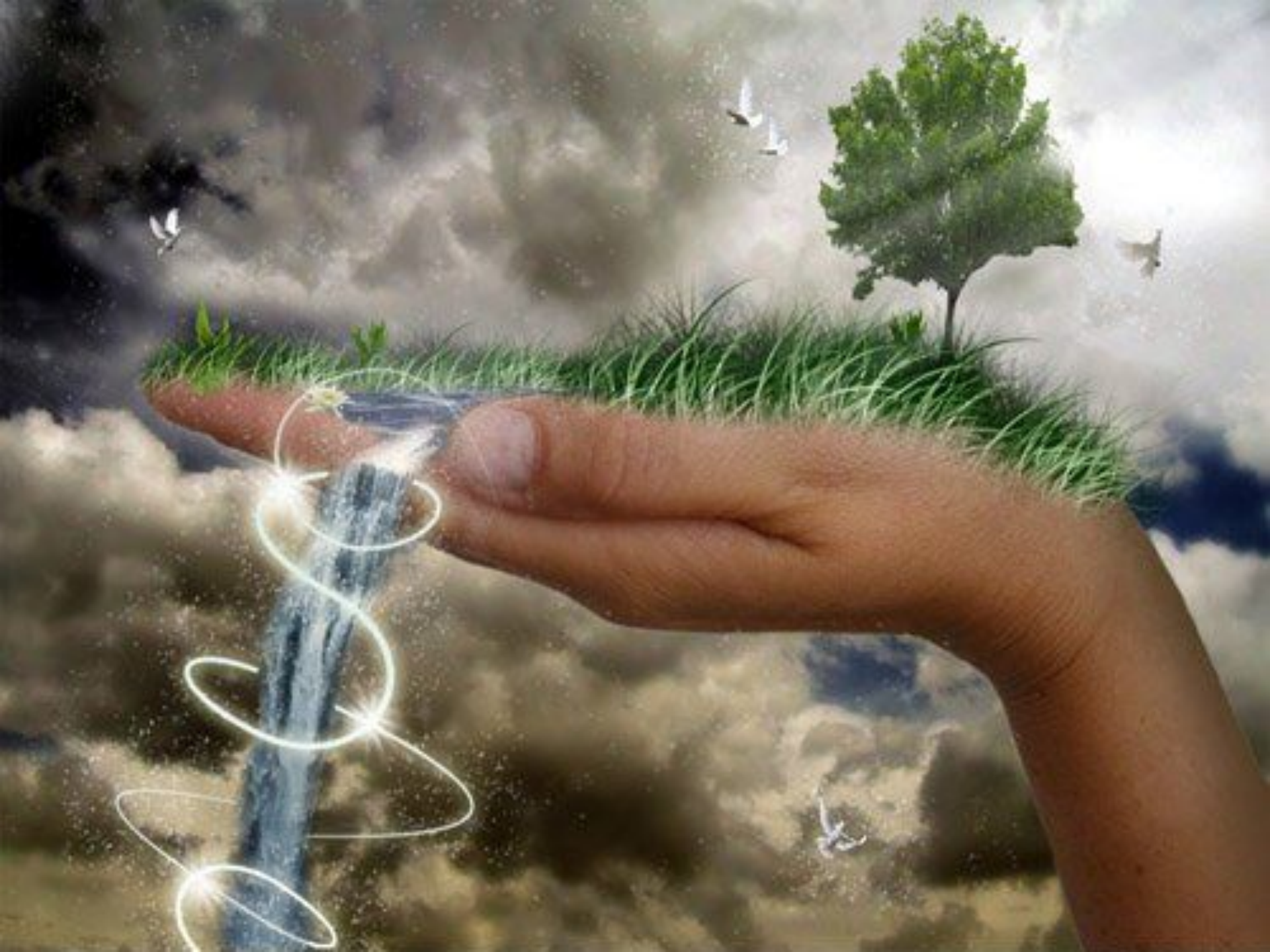

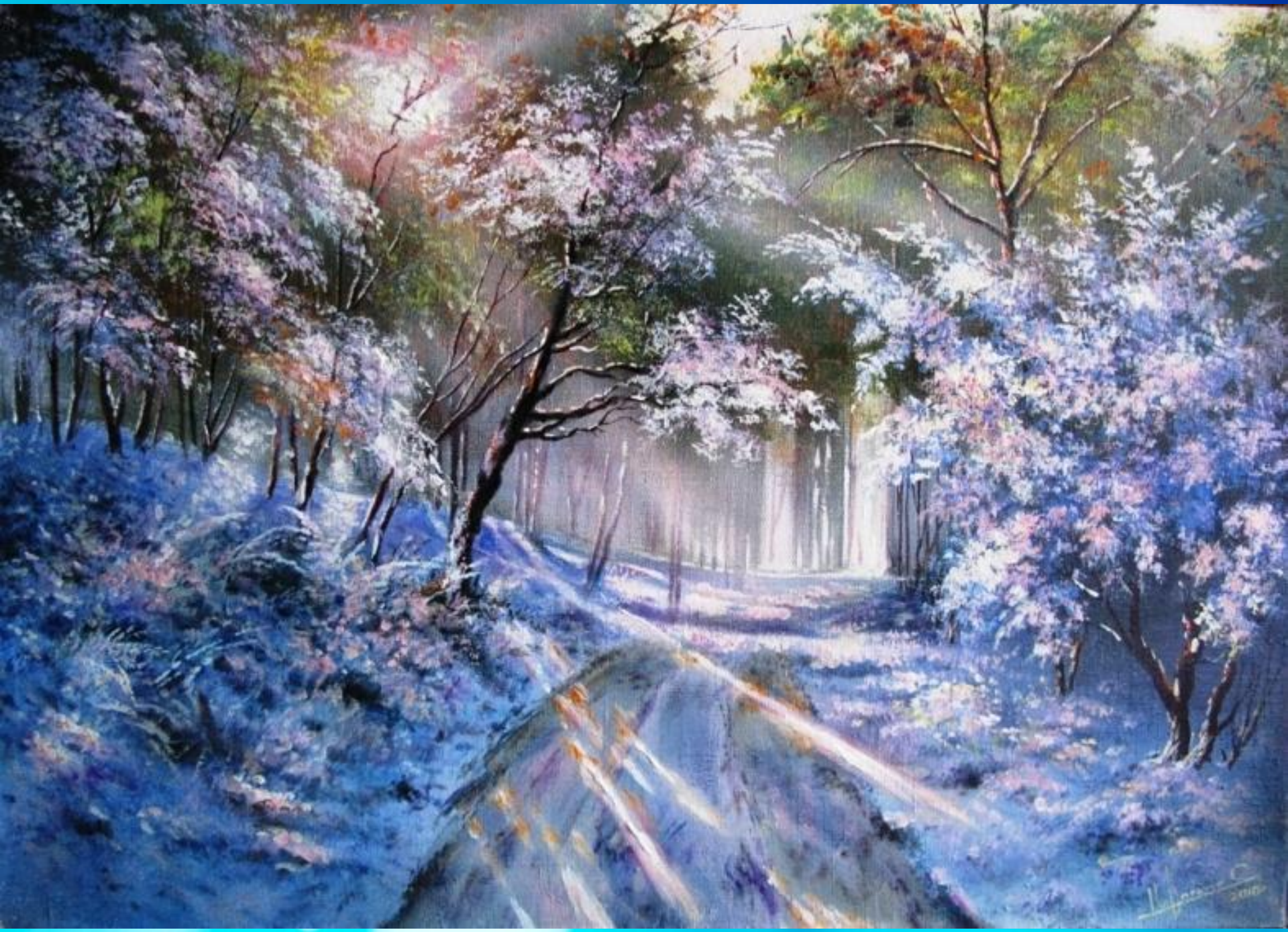

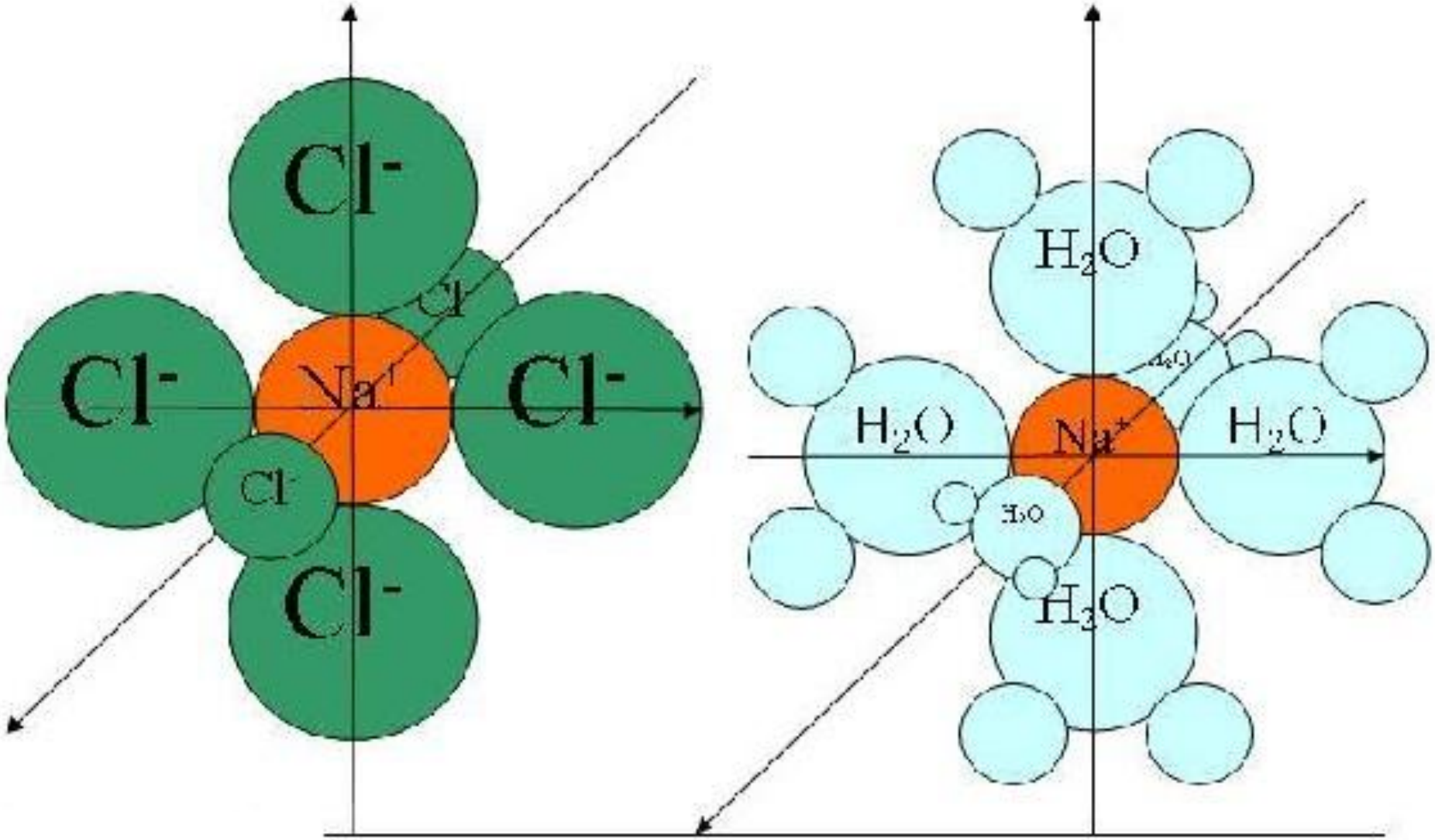

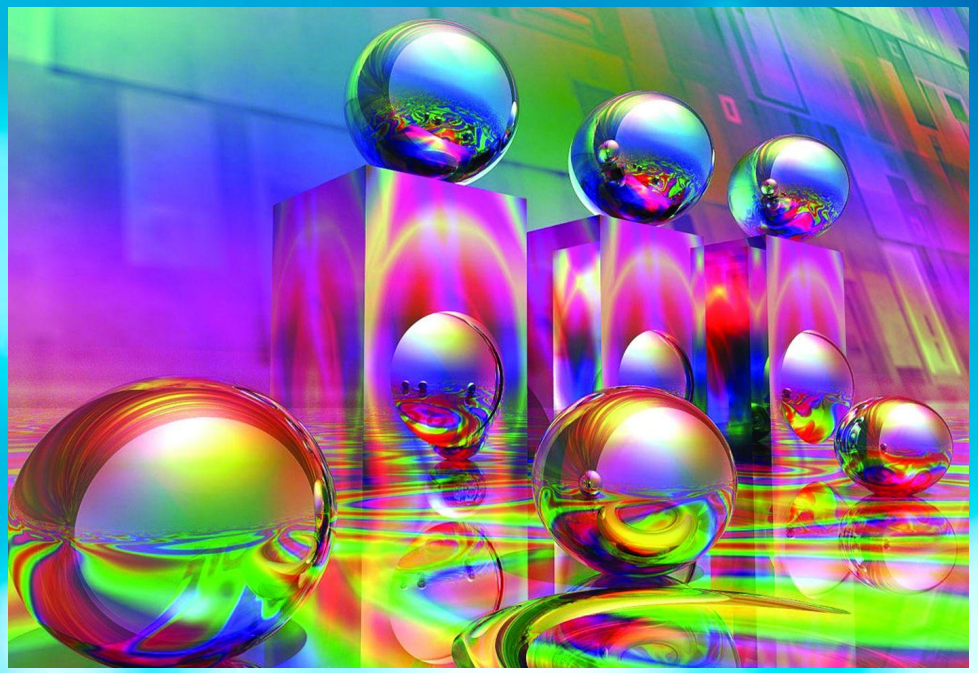

Координационное число иона Na^+ равно шести: в кристалле соли он окружается шестью хлорид-ионами, а в растворе – шестью молекулами воды

Галерея перетворень

Вказати вид перетворення

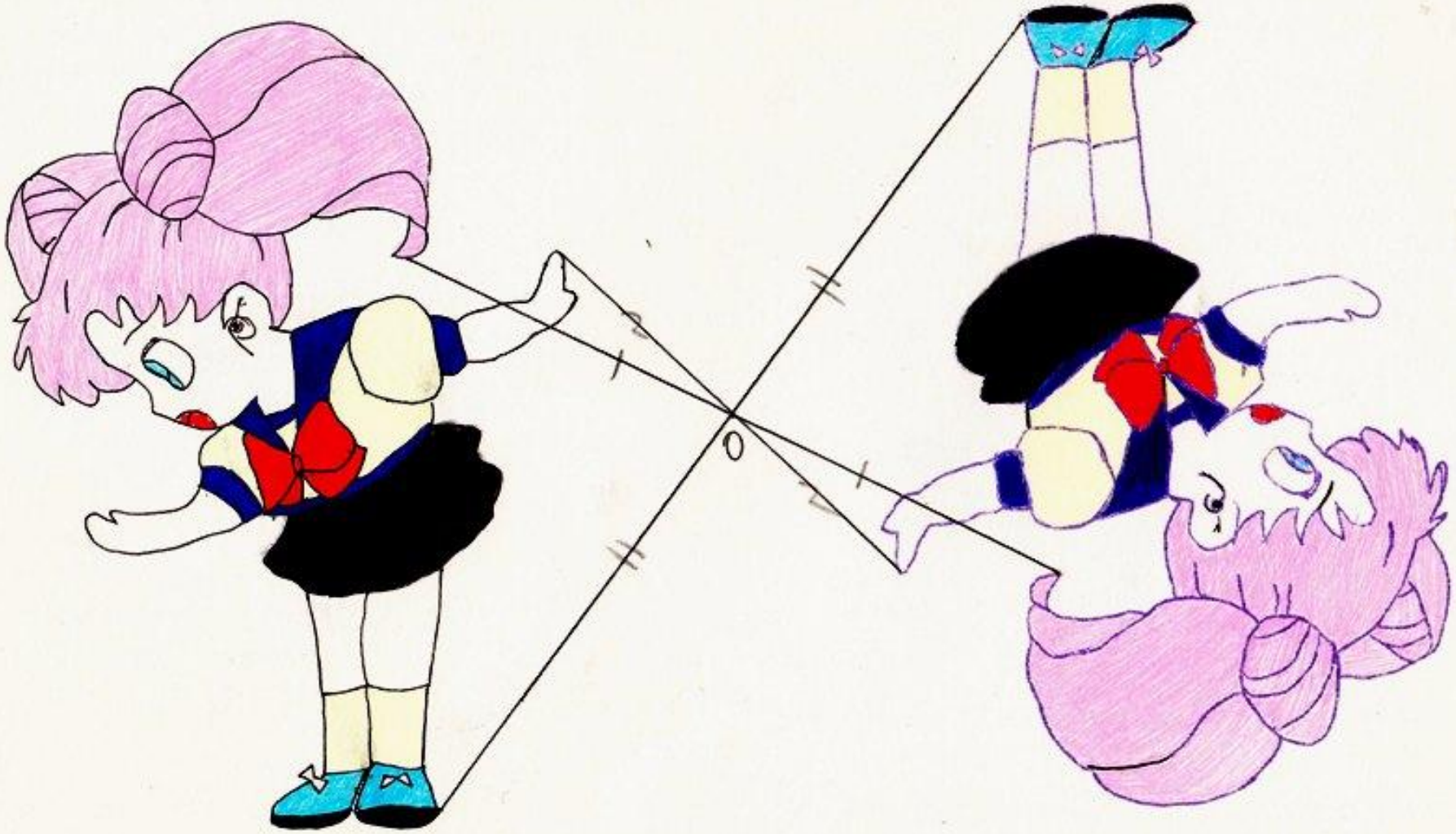
O

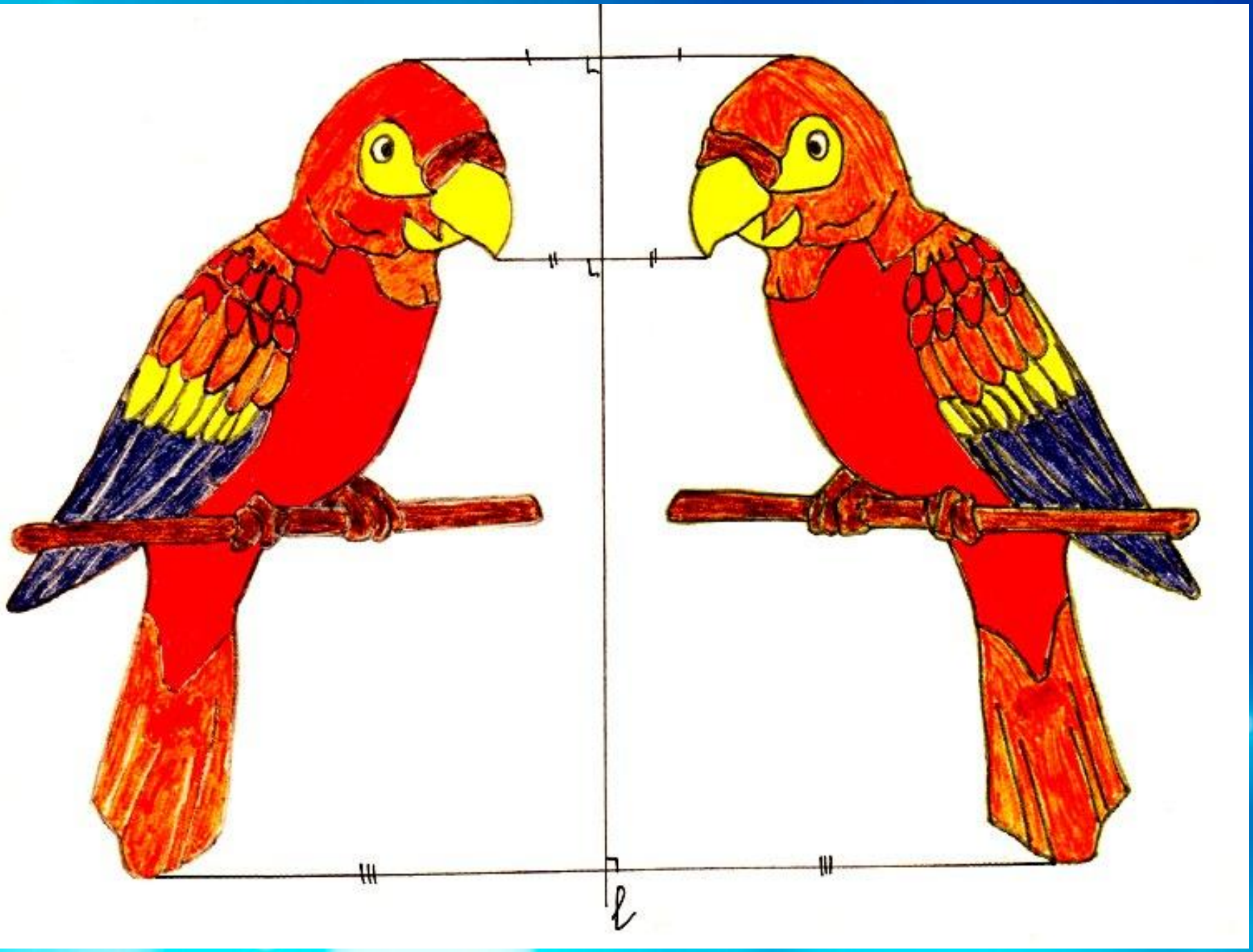
ℓ

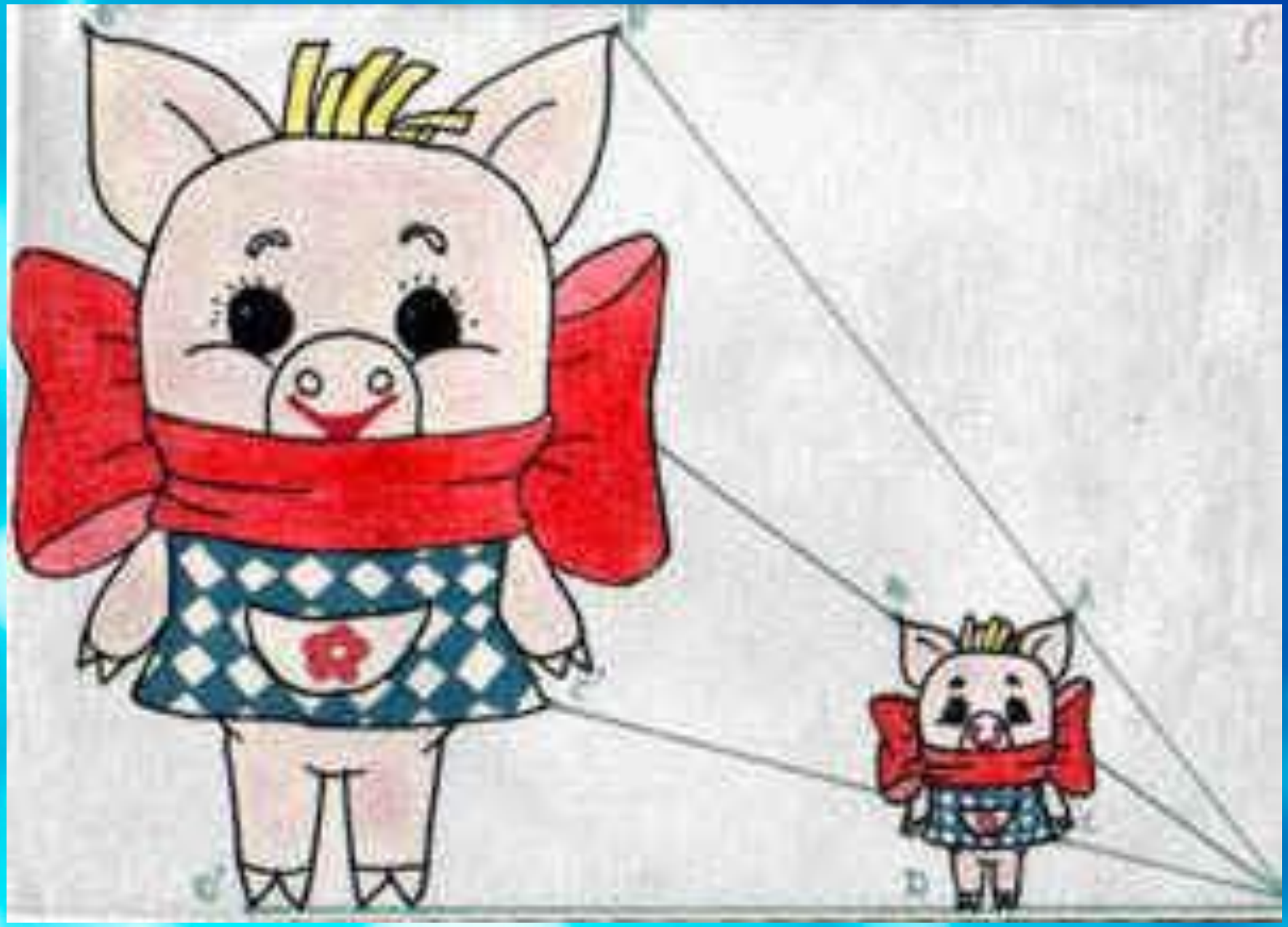

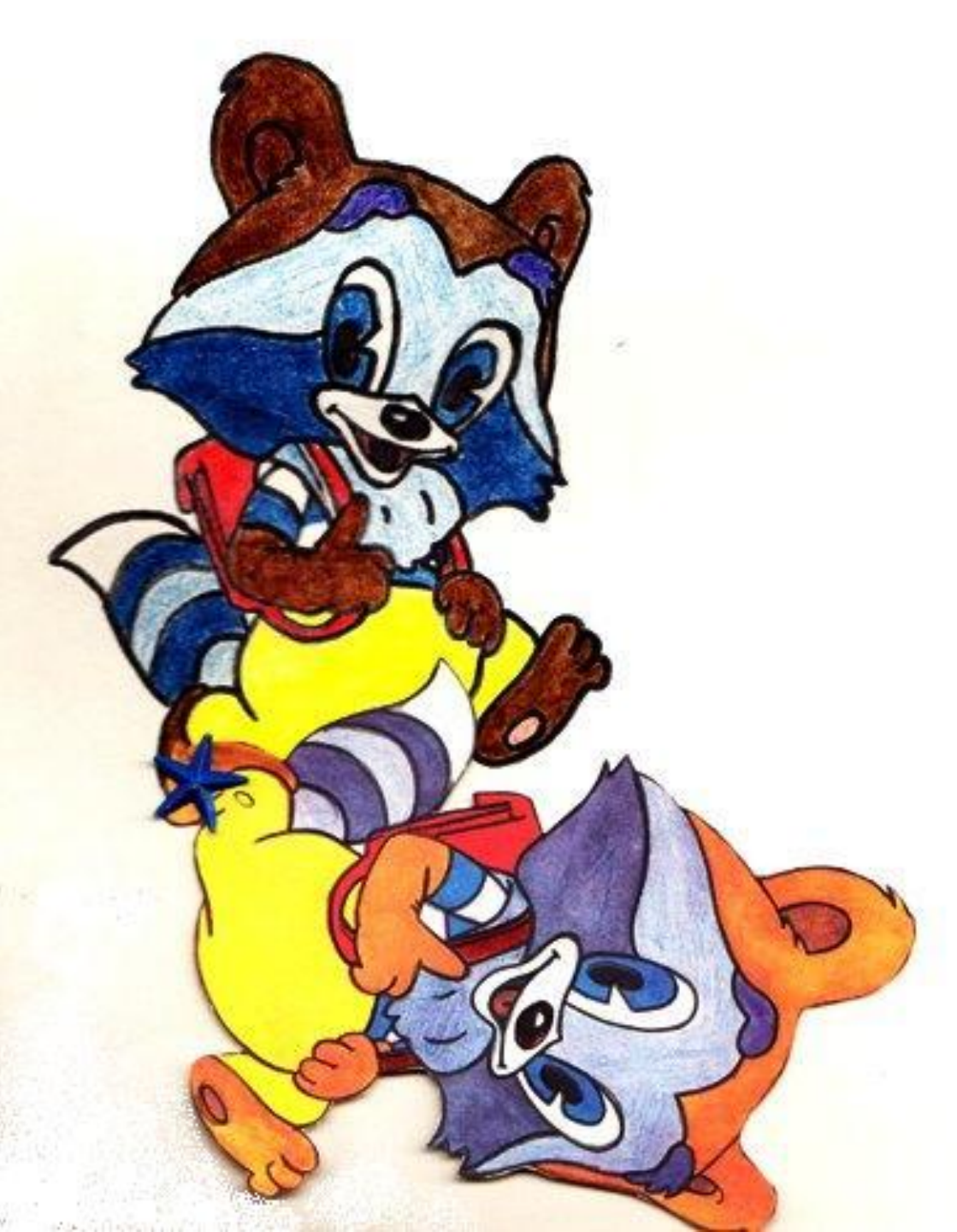

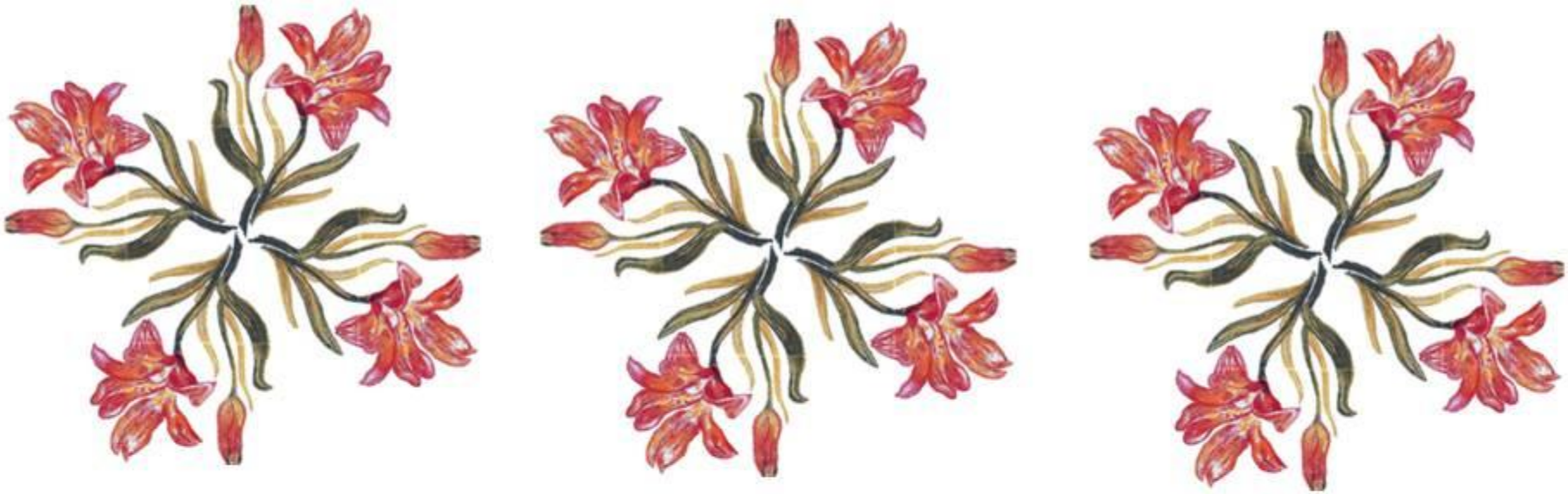

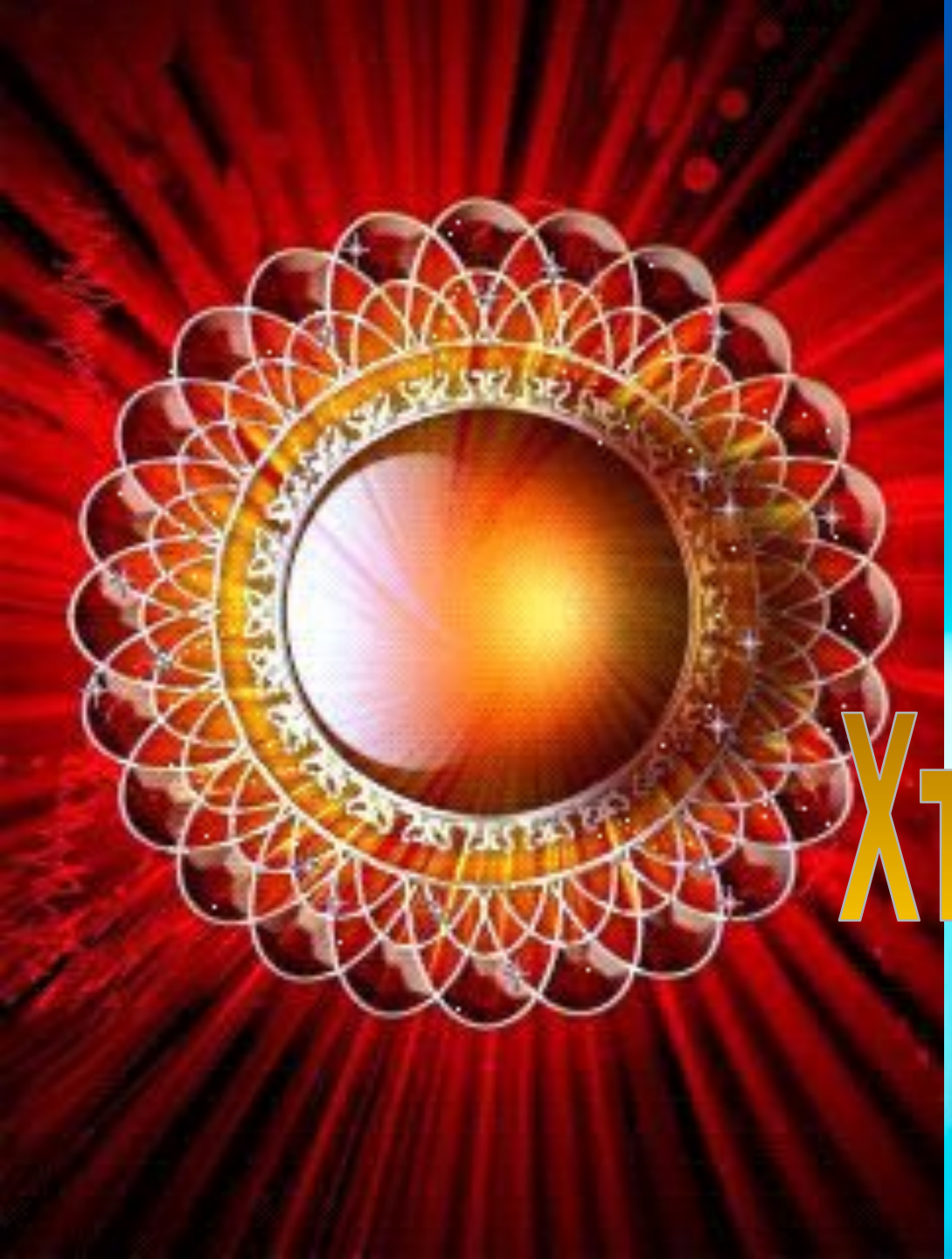

Тест

Хто швидше?

Тест
Відповіді

І варіант

1. Б
2. В
3. Г
4. В
5. Б

ІІ варіант

1. Г
2. Б
3. Б
4. Г
5. В

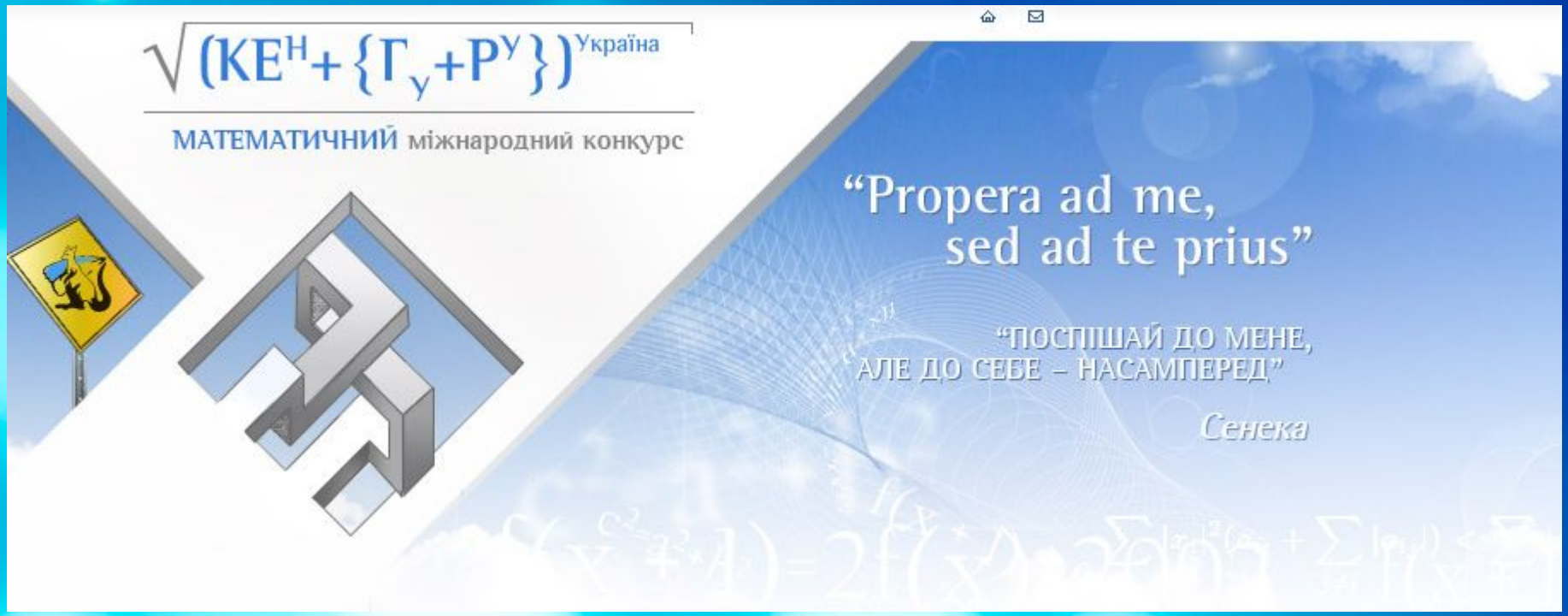

Геометрична вікторина

№1

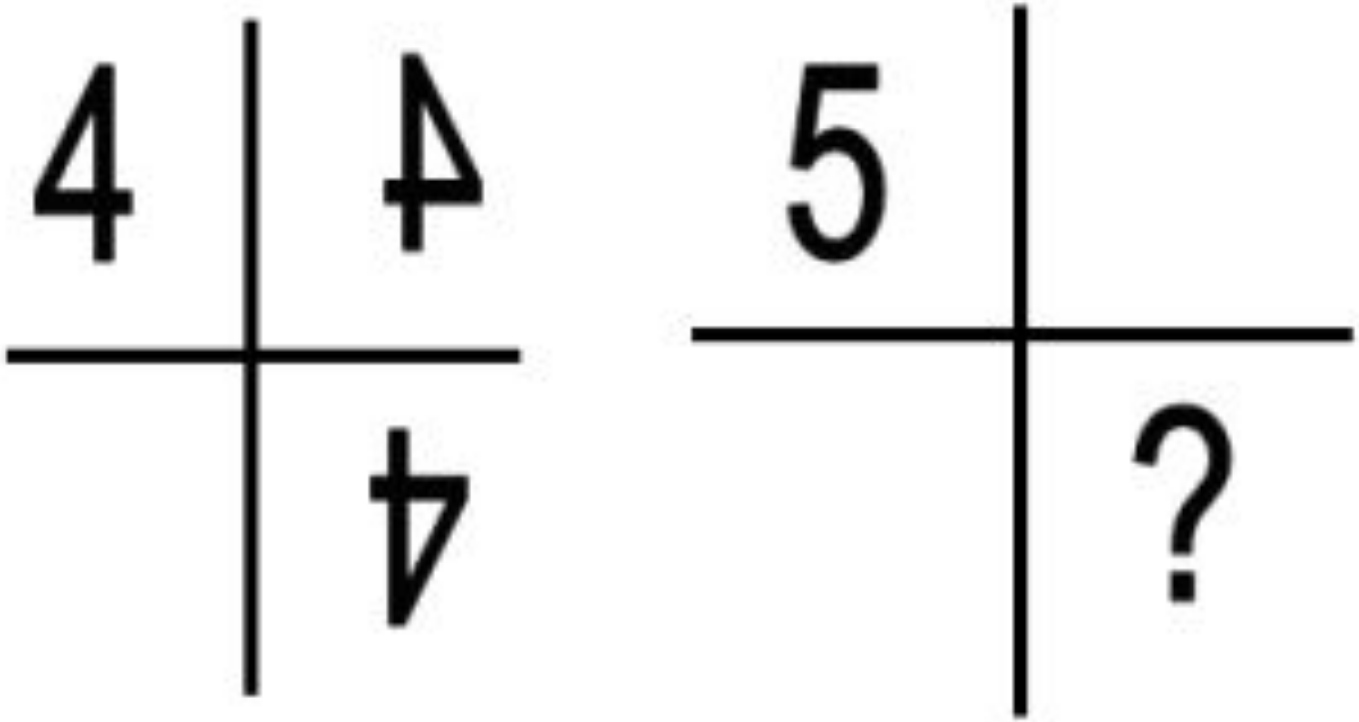

А.

Б.

В.

Г.

Д.

№2

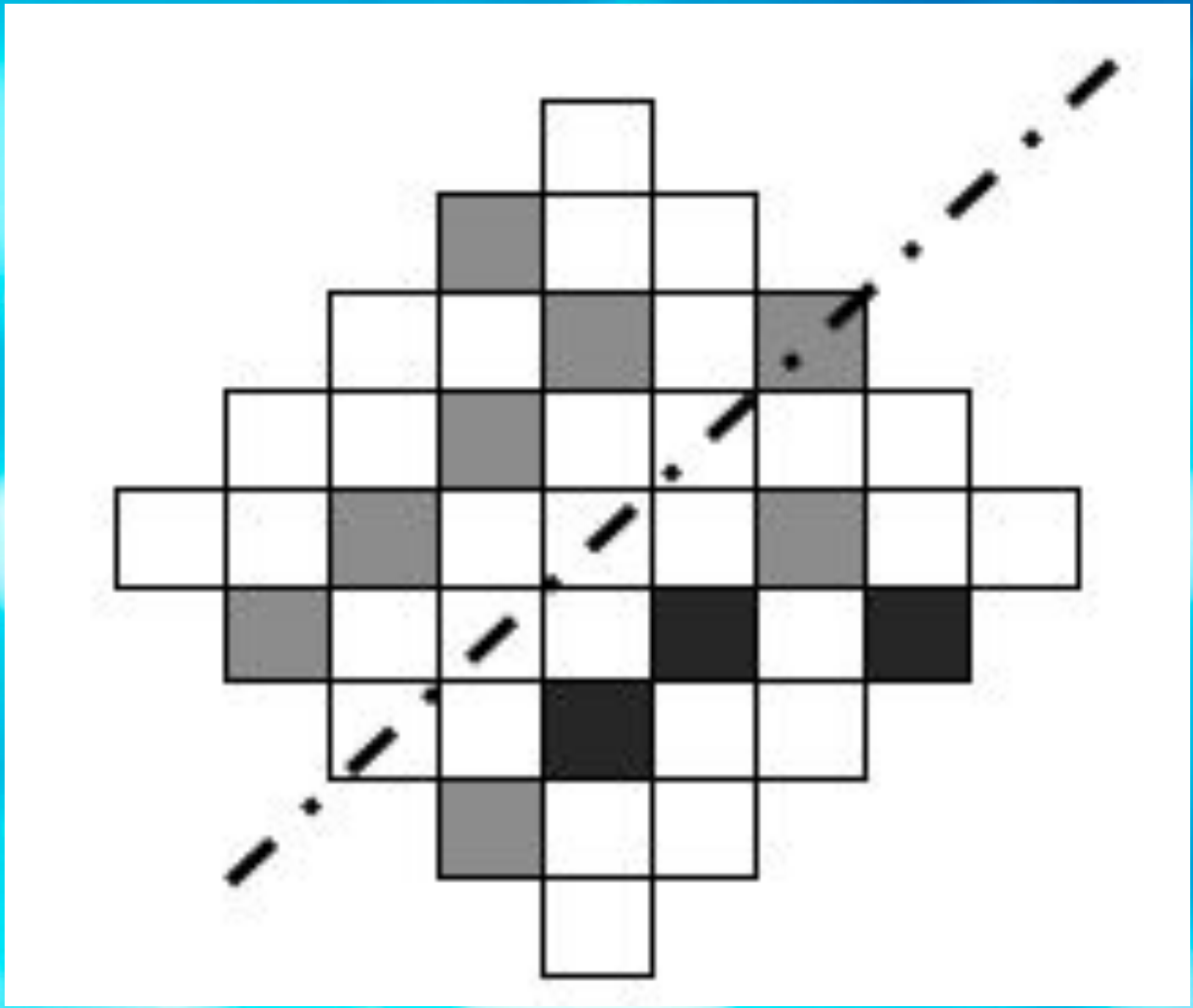

А. 2

Б. 3

В. 4

Г. 5

Д. 6

№3

А Б Ф Г О Є

Ю Ж Н П Ш

№4

1.А, Д, М, Т, П, Ш

2.В, Е, З, К, С, Ю, Є

3.Ж, Н, О, Ф, Х

4.Б, Г, Л, Р, У, Ц, Ч, Щ, Я

Паліндром

око
піп
наган
Пилип
Натан
Алла
вибив
вижив
вимив
випив
вилив
вишив

«Я несу гусеня»

«А луна канула»

«А роза упала на лапу Азора»

№5

А. 989989

Б. 989998

В. 998998

Г. 999898

Д. 999988

Чому дорівнює різниця найбільшого шестицифрового числа-паліндрома і найменшого п’ятицифрового числа-паліндрома?

№6

Скільки осей симетрії має дана фігура?

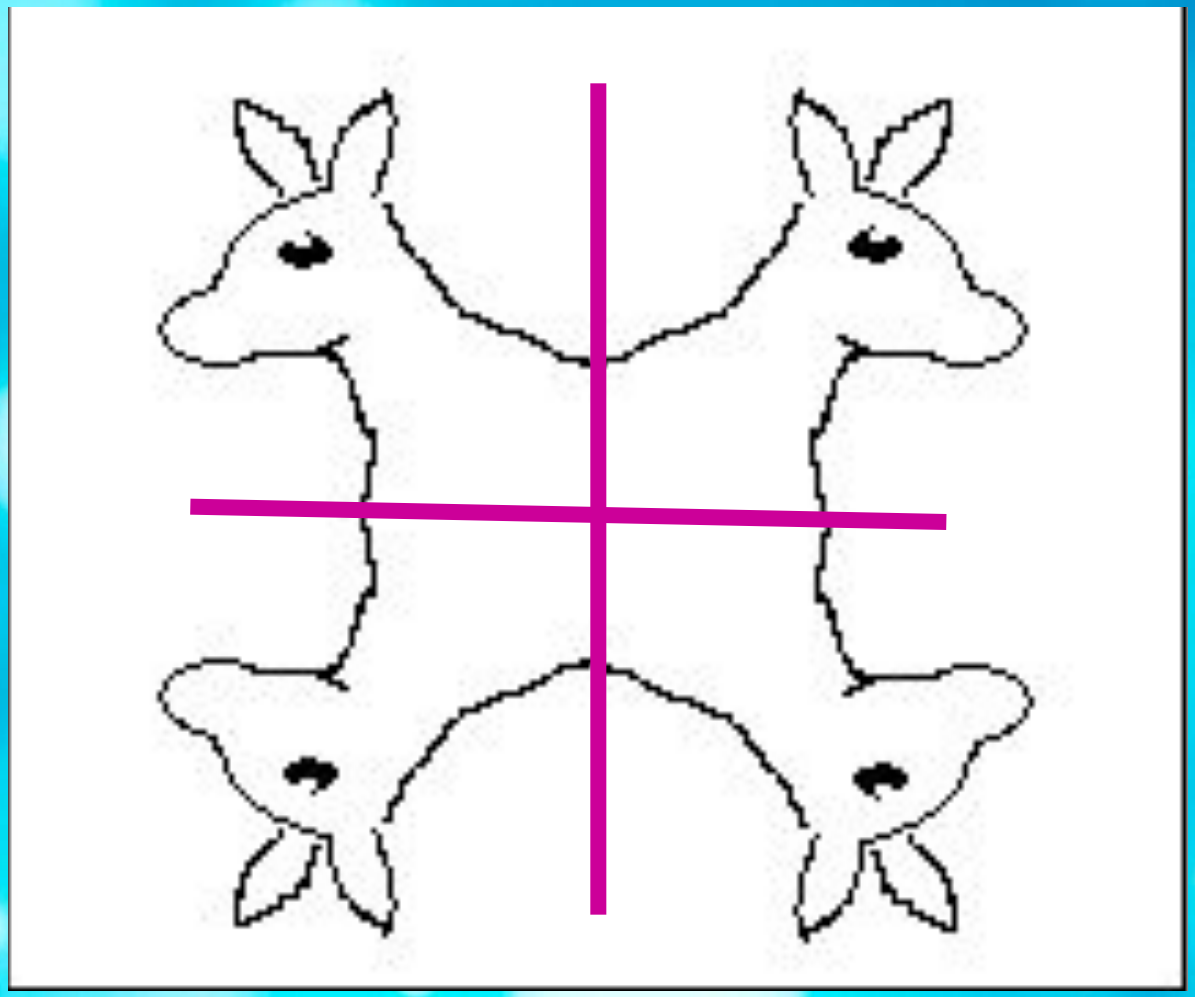

А. 0

Б. 1

В. 2

Г. 4

Д. безліч

№7

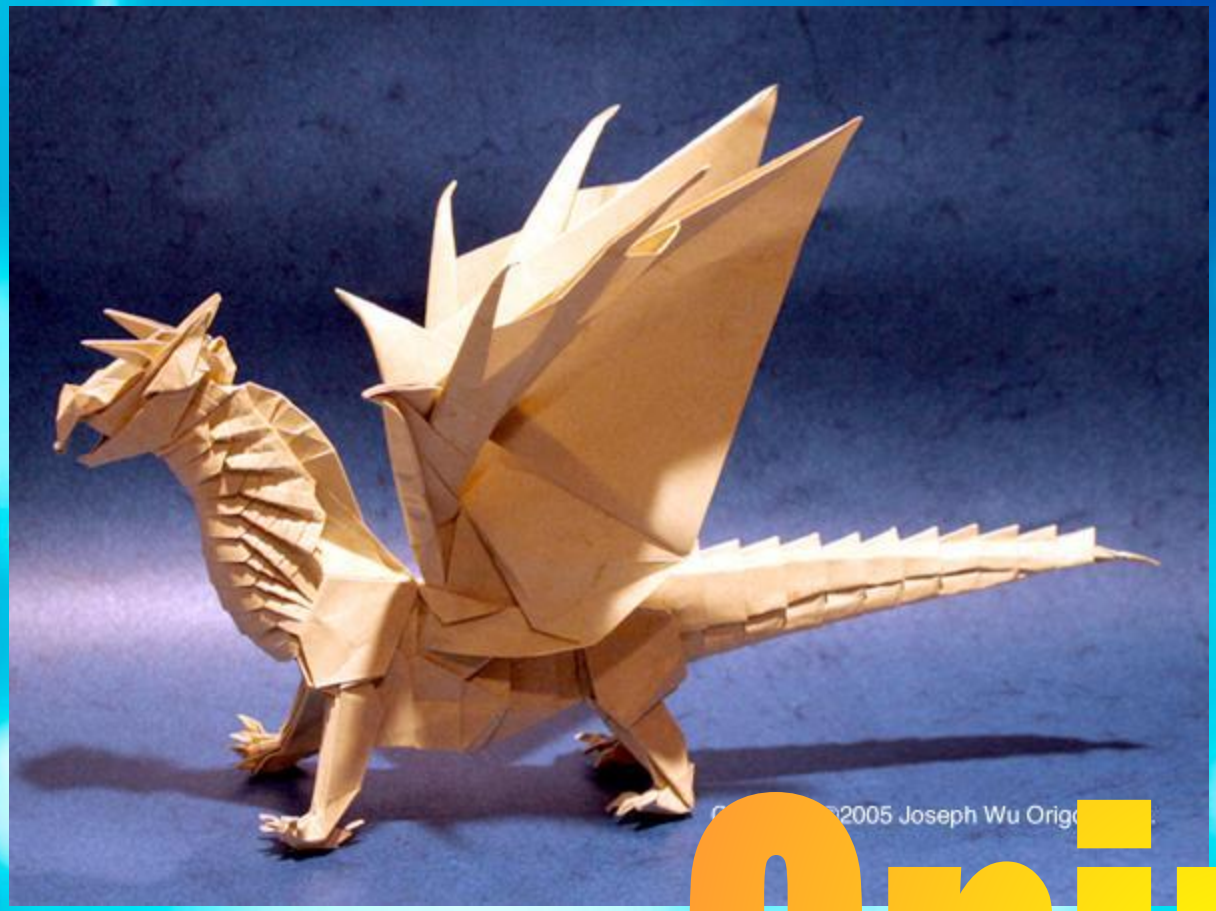

Петри[illegible]окуш[illegible]5 разів, кож[illegible] р[illegible] п[illegible] си[illegible]рії утворен[illegible]прямокут[illegible]а. [illegible]він виріз[illegible] [illegible]ре[illegible]оста[illegible]го прямок[illegible]ка[illegible]ку і [illegible]орнув папір.

Ск[illegible]ок є[illegible]в?

32

Origami

Визначення:

- ***Два трикутники називаються подібними, якщо їх відповідні кути рівні, а сторони пропорційні.***

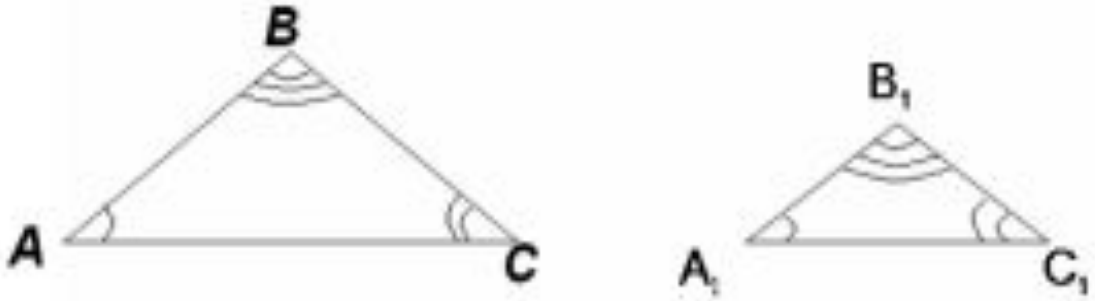

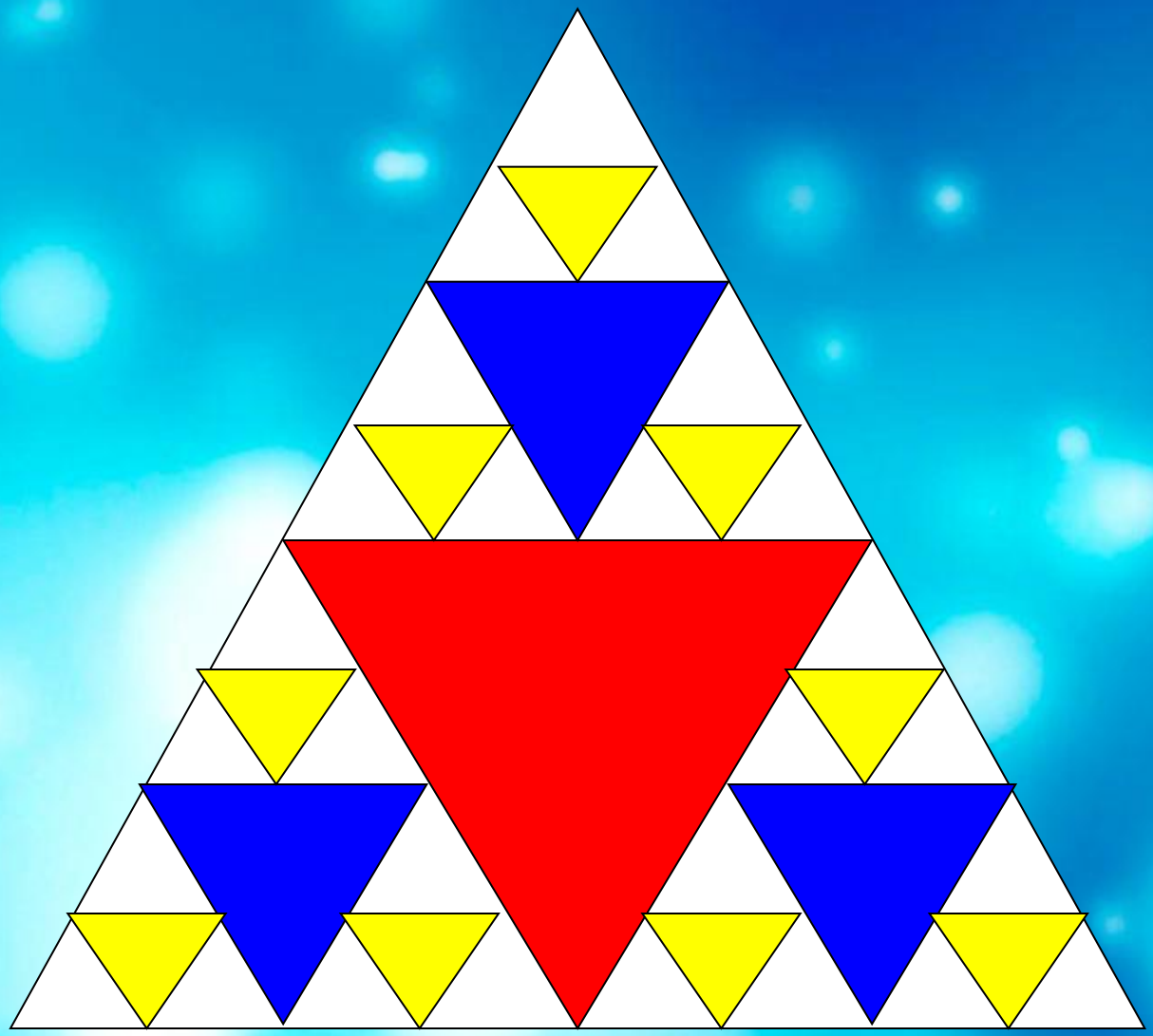

$$\Delta ABC \sim \Delta A_1B_1C_1$$

1. $\angle A = \angle A_1, \angle B = \angle B_1, \angle C = \angle C_1$
2. $\dfrac{AB}{A_1B_1} = \dfrac{BC}{B_1C_1} = \dfrac{CA}{C_1A_1} = k$

к – коефіцієнт подібності

Фрактальна графіка

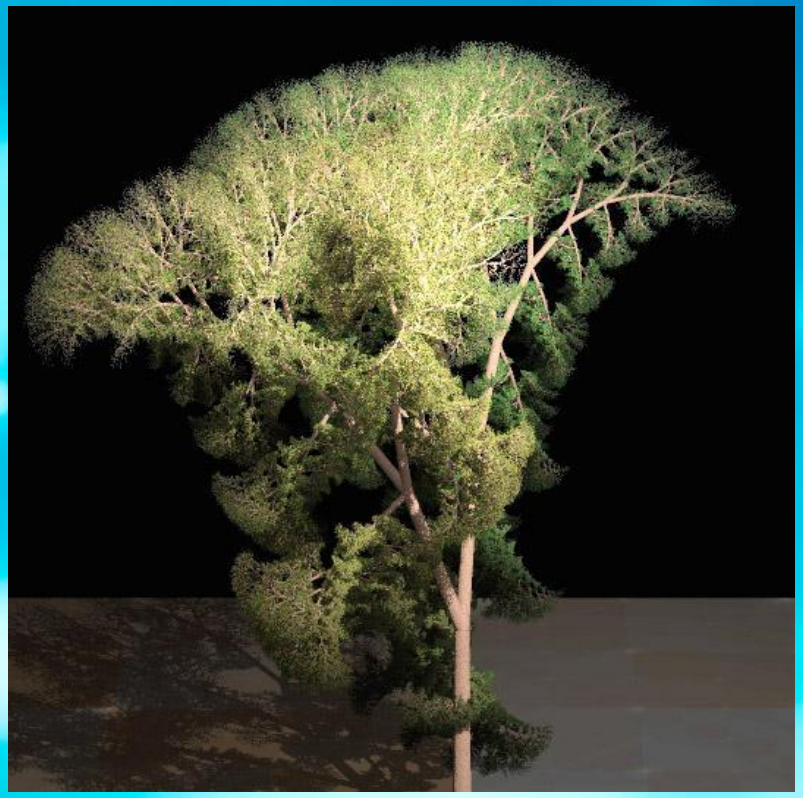

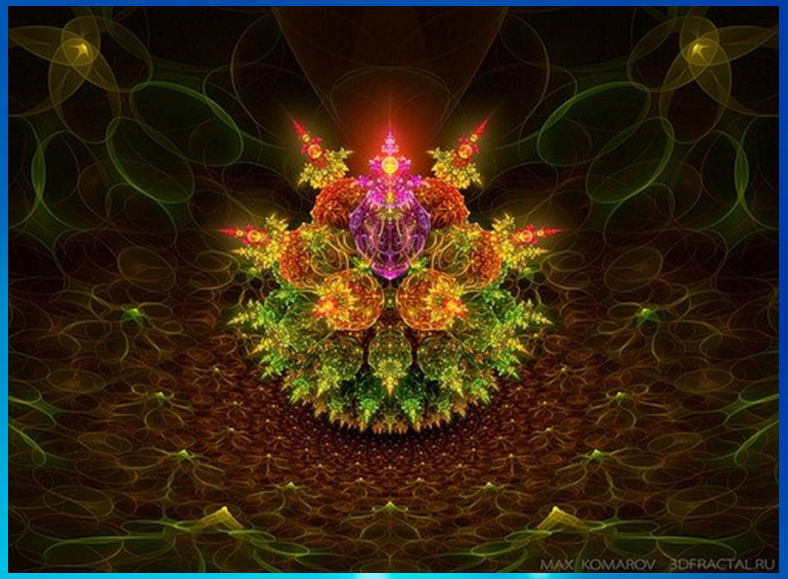

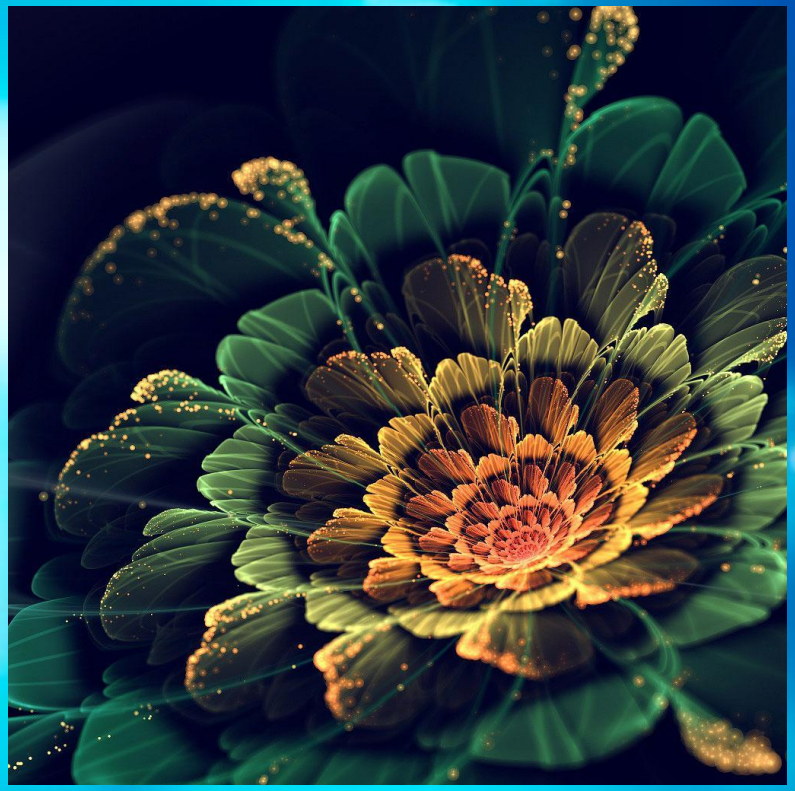

Фрактал – це рисунок, який складається з подібних між собою елементів

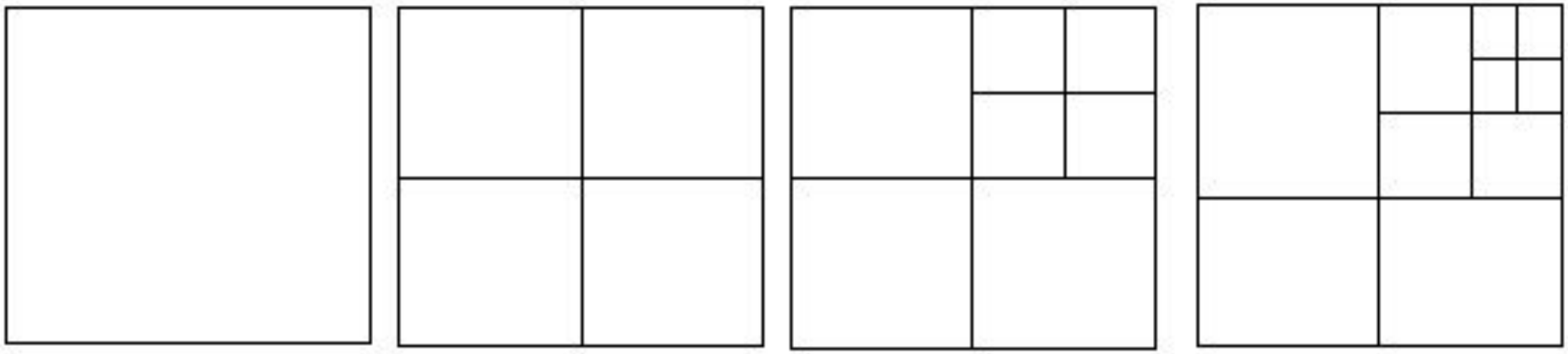

Зі скількох квадратиків складається наступна, 5-та фігура?

А. 9 Б. 13 В. 17 Г. 21 Д. 27

Дано нерівнобедрений ∆ABC.
Провели пряму L, яка містить
бісектрису кута C. Потім увесь рисунок витерли,
залишивши лише точки A і B та пряму L.
Відновіть ∆ABC.

Слово

Речення

Питання

Відповідь

Домашнє завдання

або

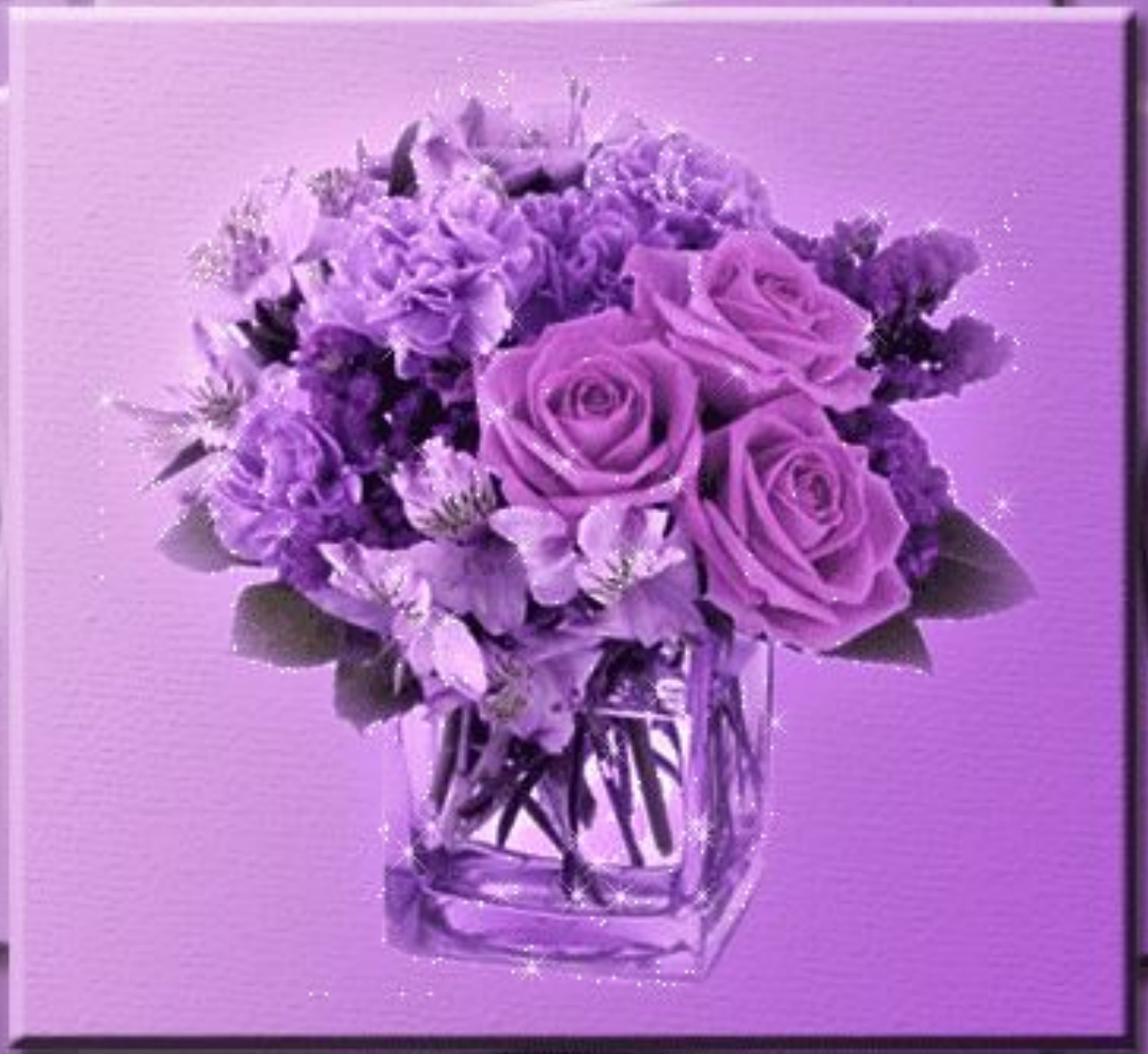

Дякую за роботу!