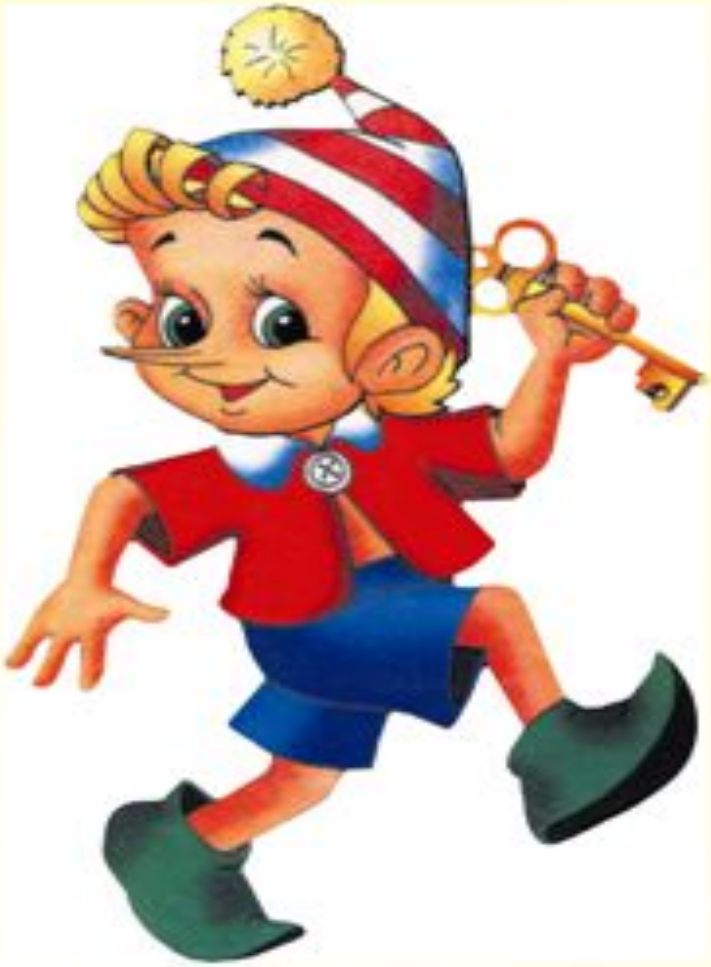

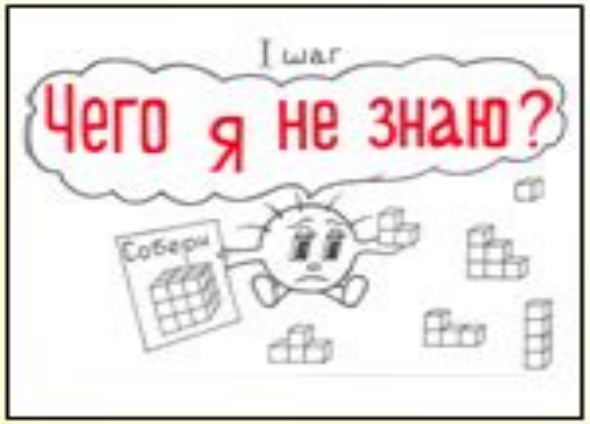
I шаг
Чего я не знаю?

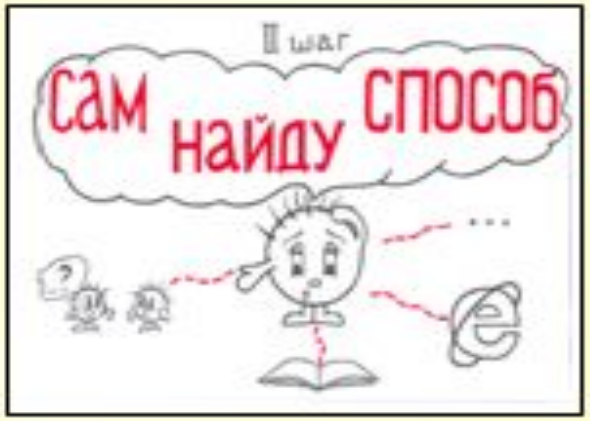

Собери

II шаг
Сам найду способ

Мәсьәлә 1

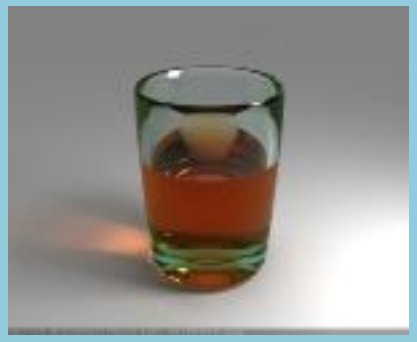

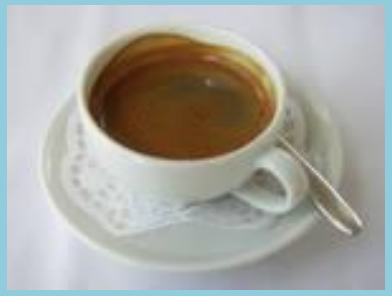

Чәй,кофе,кабартма ,печенье, вафлядан 1төр эчемлектән һәм 1төр ризыктан торырлык итеп ничә төрле иртәнге чәй әзерләп була?

1 бирем

2 бирем

3 бирем

4 бирем

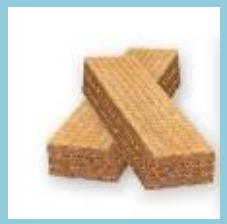

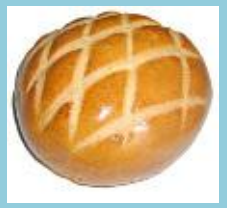

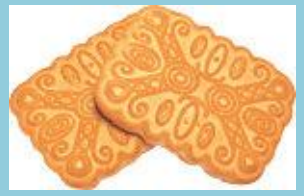

1 нче бирем

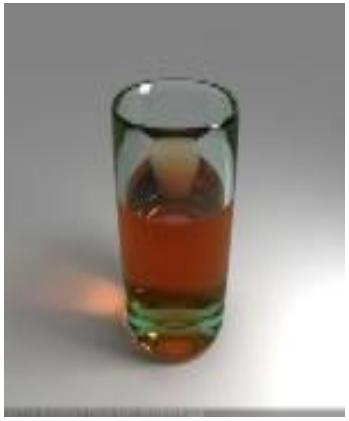

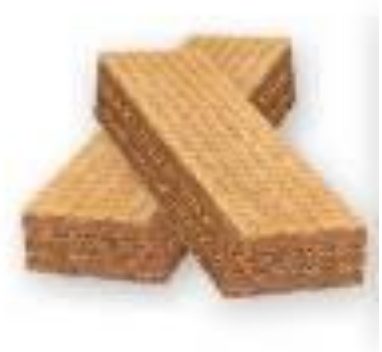

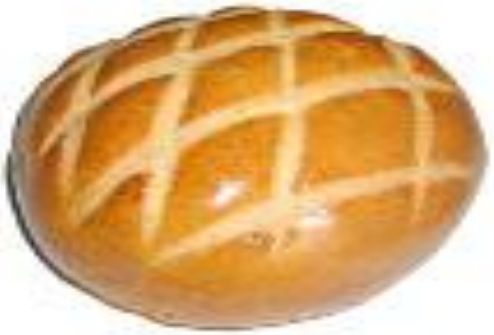

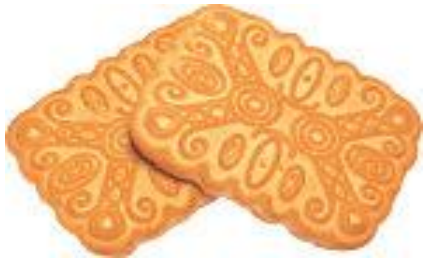

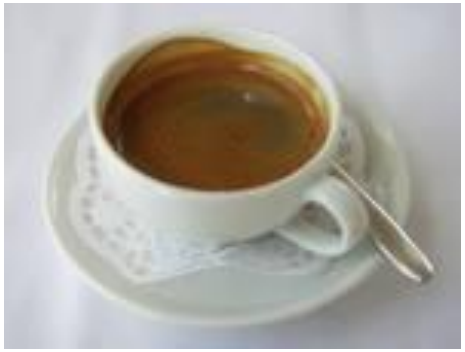

Мәсьәләнең шартына туры килерлек итеп таблица төзе. Синең ничә төрле иртәнге чәй килеп чыкты? ?

1 нче бирем

Эчемлекләр Ризыклар	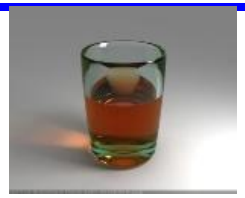	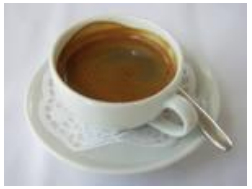
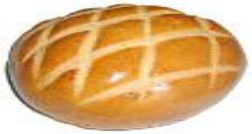	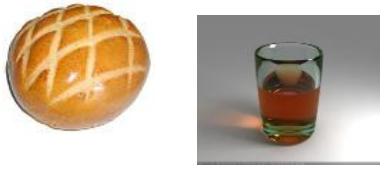	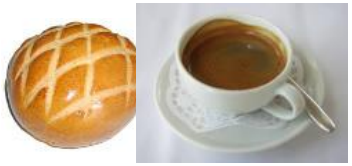
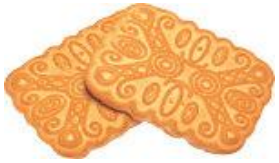	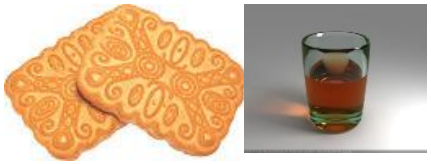	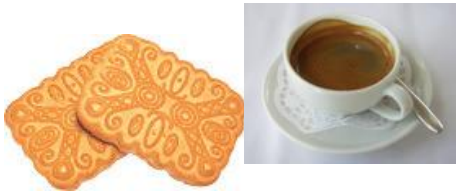
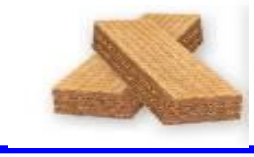	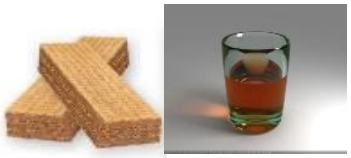	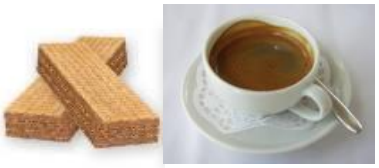

6 төрле

2 нче бирем

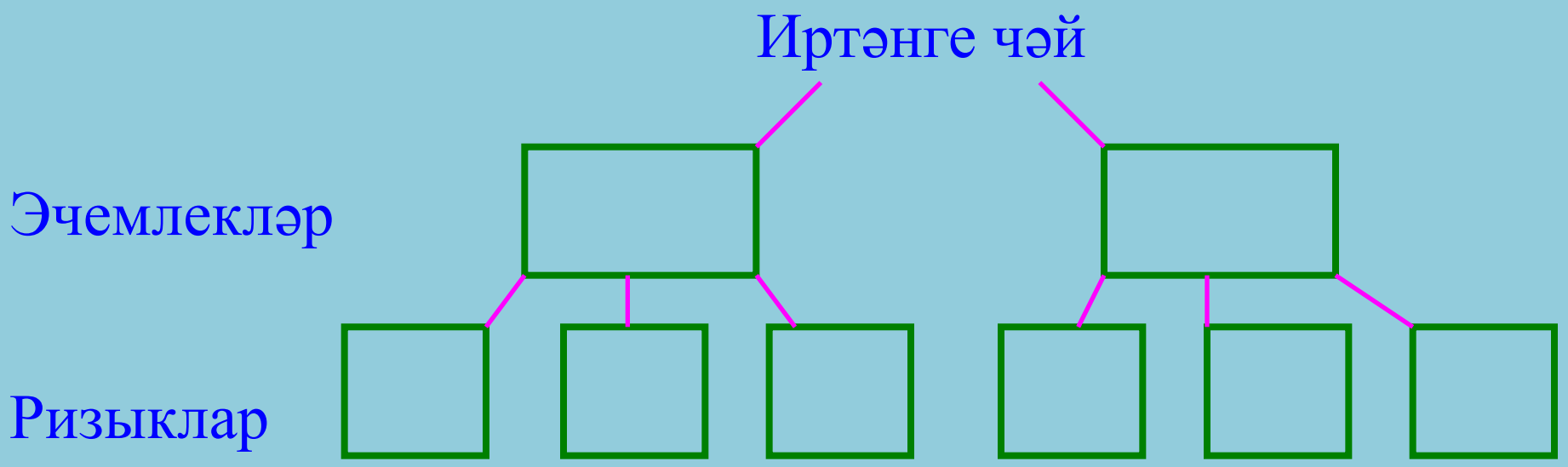

Мәсьәләнең шартына туры килерлек итеп, агач тармакларында вариантларны күрсәт.

Ничә төрле иртәнге чәй килеп чыкты?

2 нче бирем

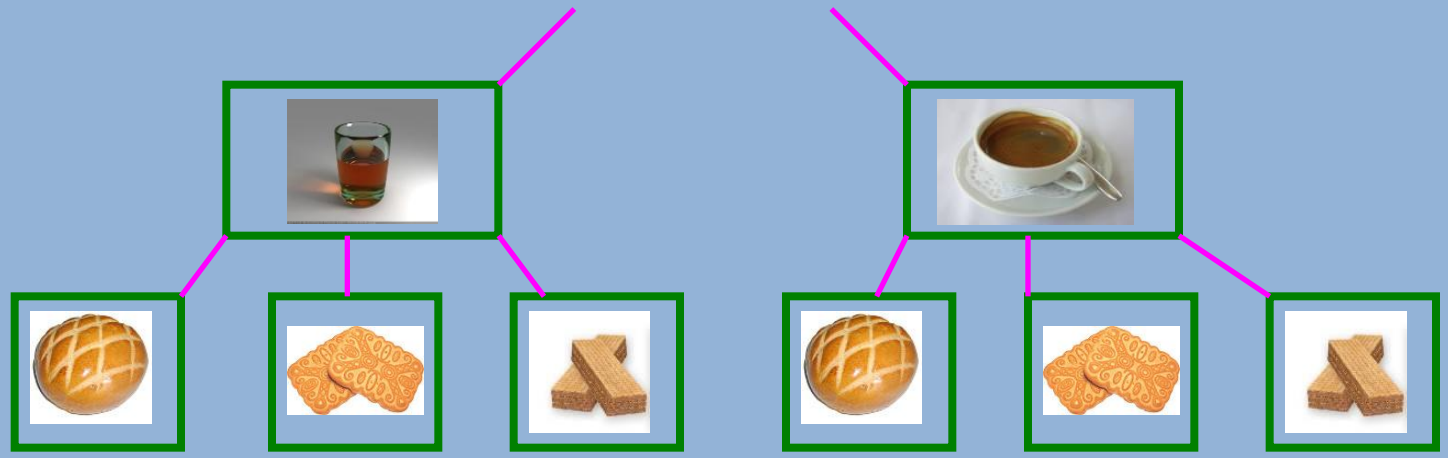

Иртәнге чәй

Эчемлекләр

Ризыклар

6 төрле

3 нче бирем

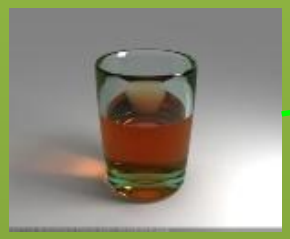

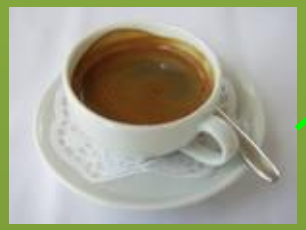

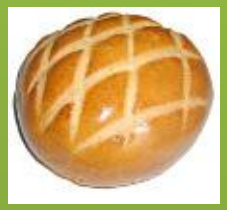

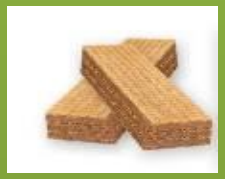

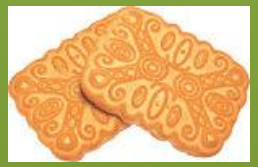

Мәсьәләнең шартына туры килерлек итеп, граф төзе

Ничә төрле иртәнге чәй килеп чыкты?

3 нче бирем

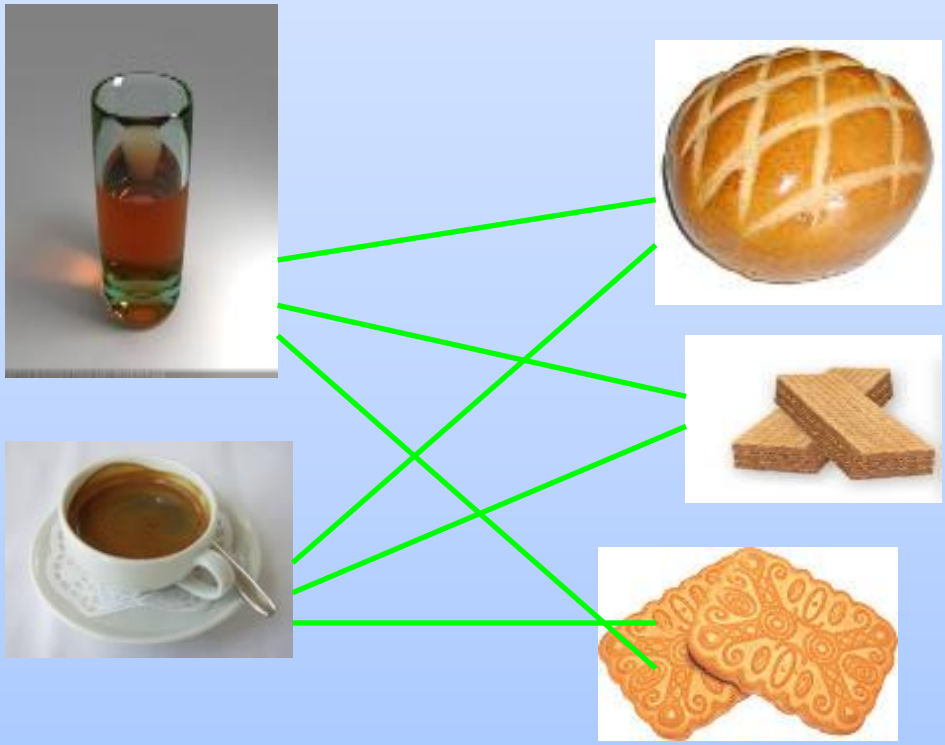

6 төрле

4 нче бирем

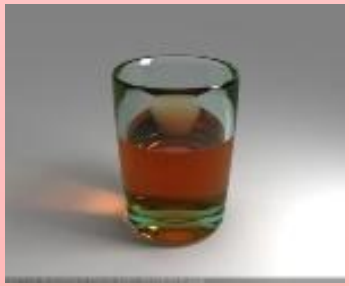

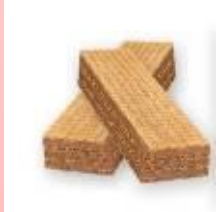

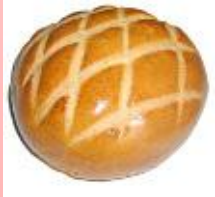

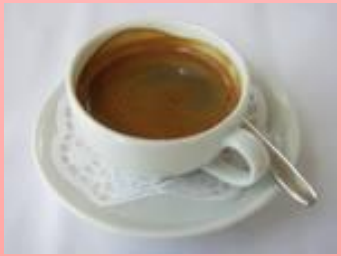

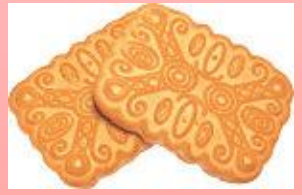

1, 2, 3 нче биремнәрдә килеп чыккан нәтиҗәләреңне чагыштыр

4 нче бирем

Җаваплар бертөрле.

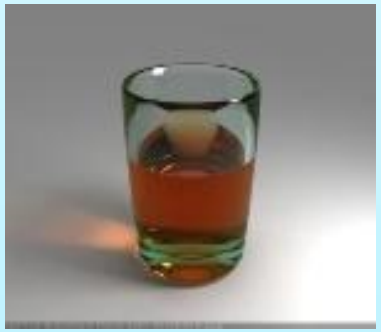

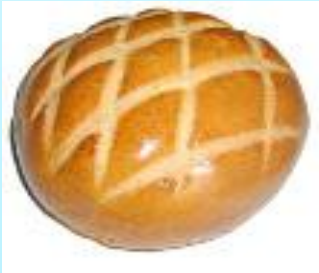

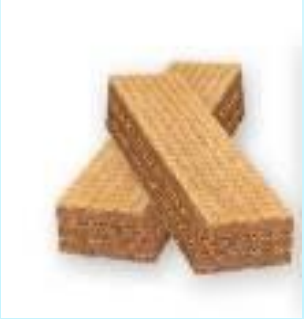

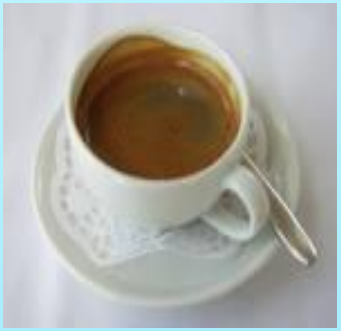

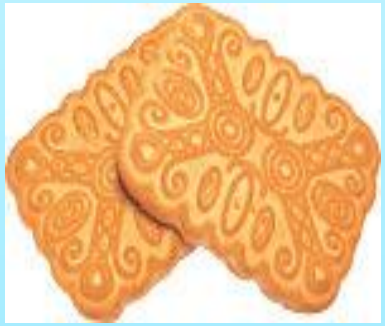

Таблица кулланып чишү

1 көнлек норма	Көн саны	Барлык центнер
805 ц	5	1) * ?
805 ц	4	2) * ?

? 3) +