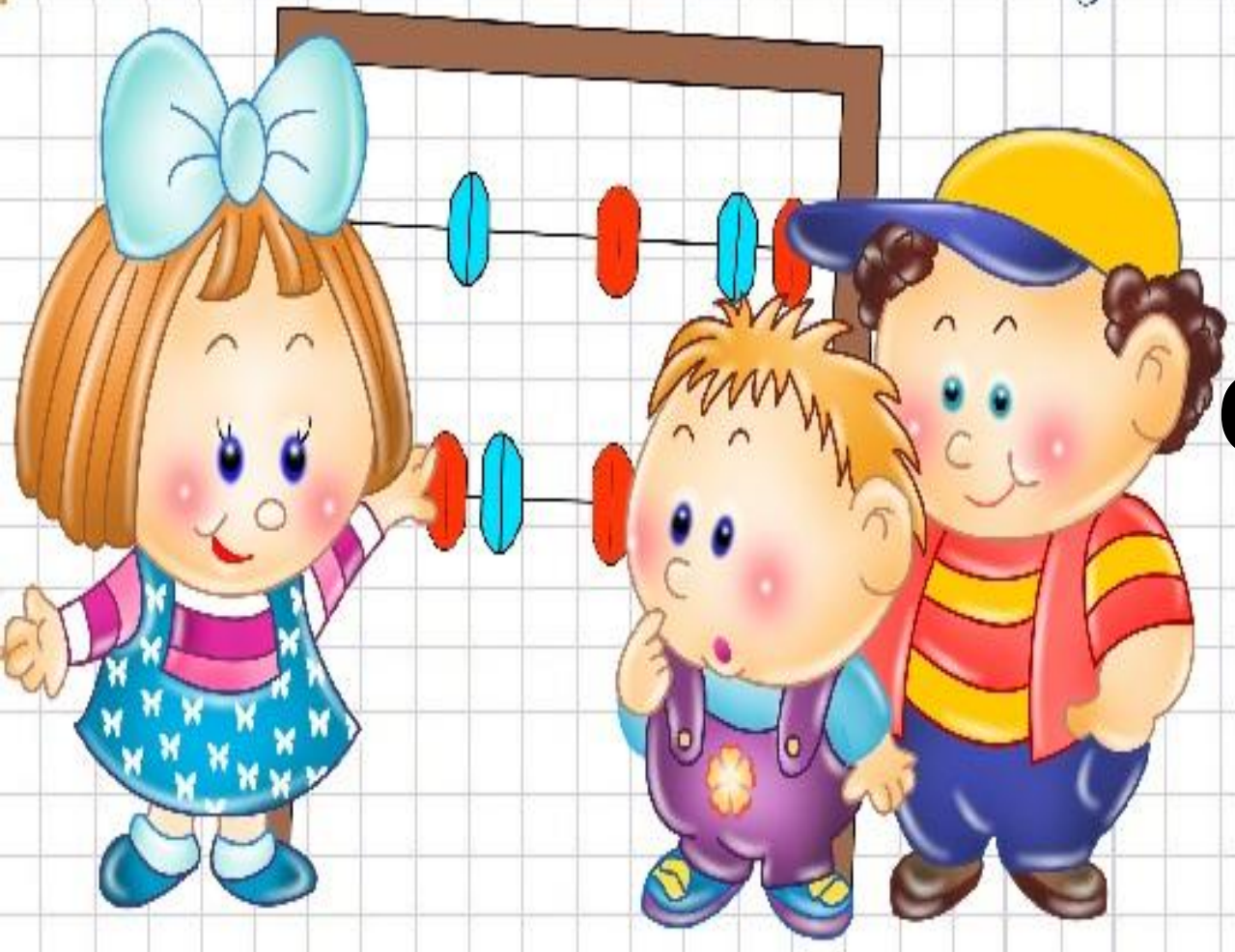

Слагаемые. Сумма .

1 класс Моро

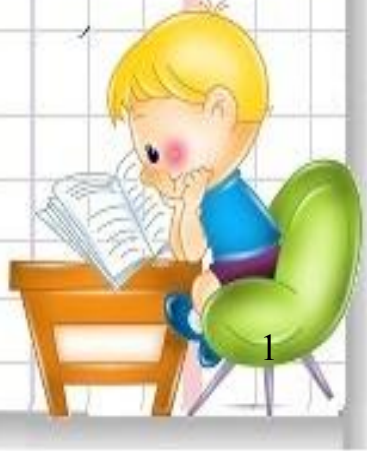

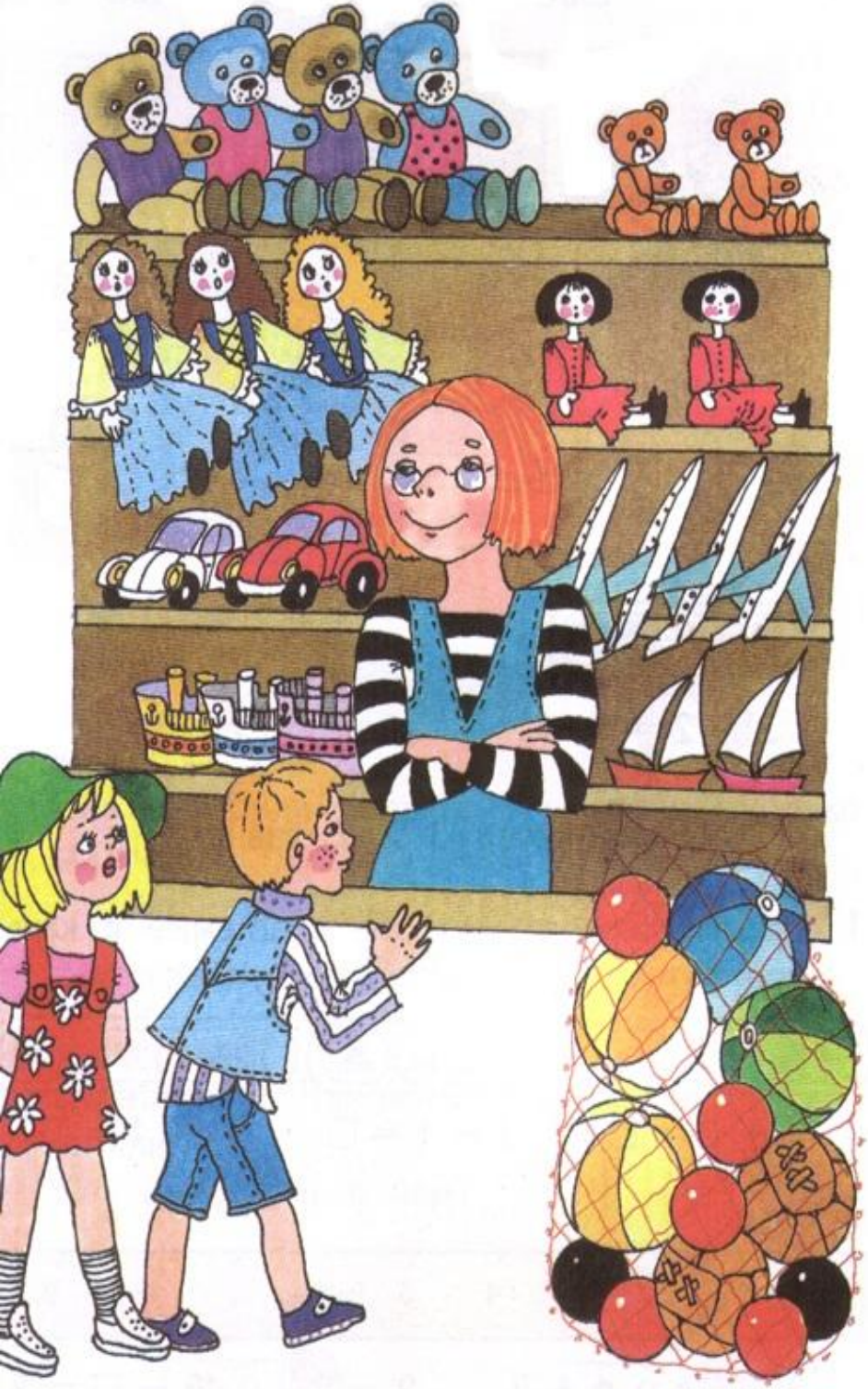

Сколько мишек всего?

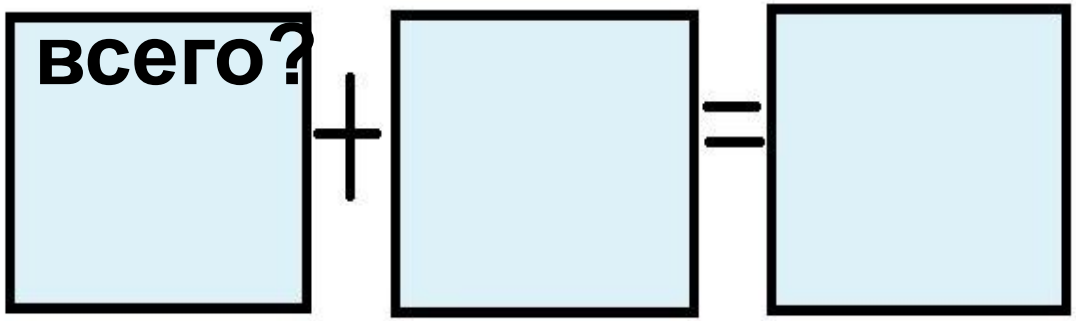

Каких мишек больше и на сколько?

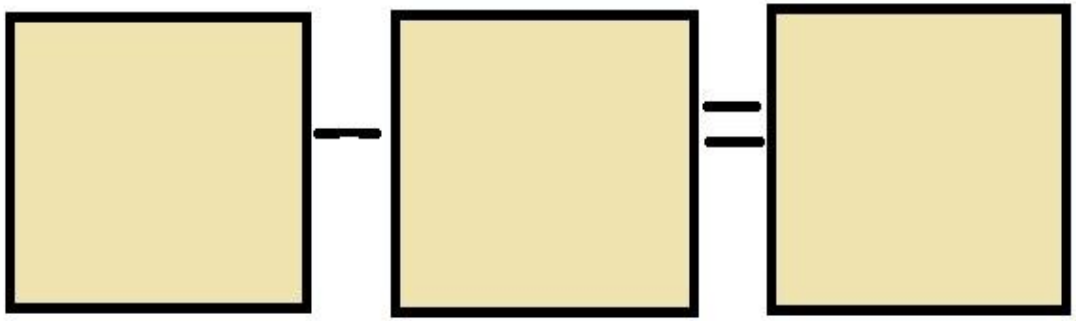

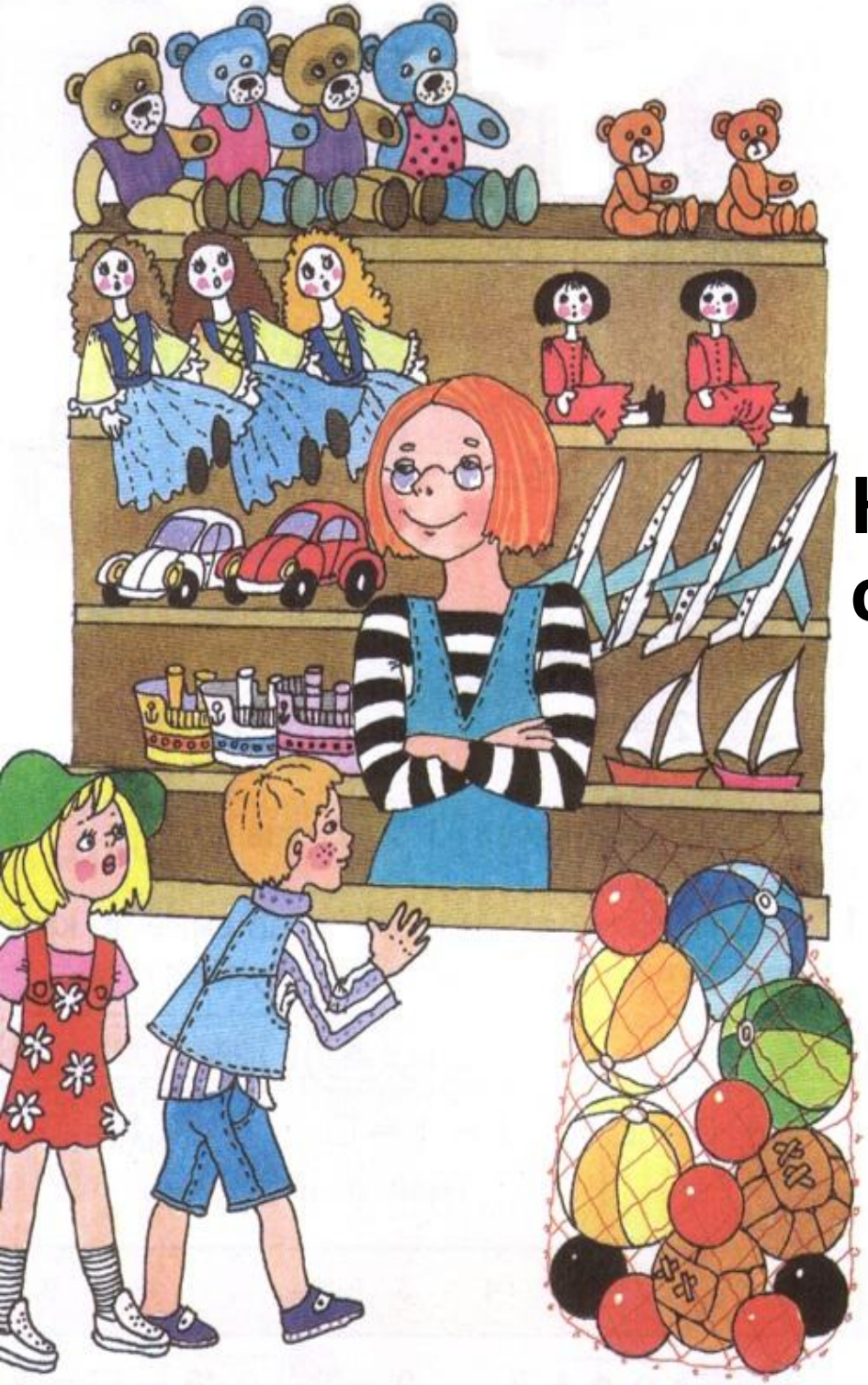

Сколько кукол всего?

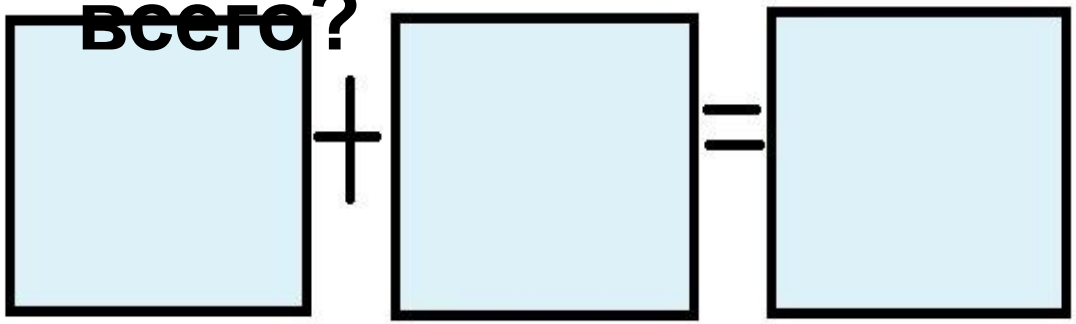

Каких кукол больше и на сколько?

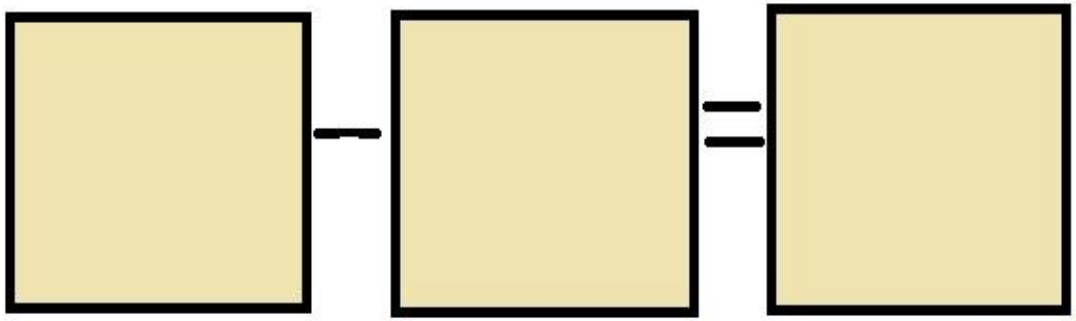

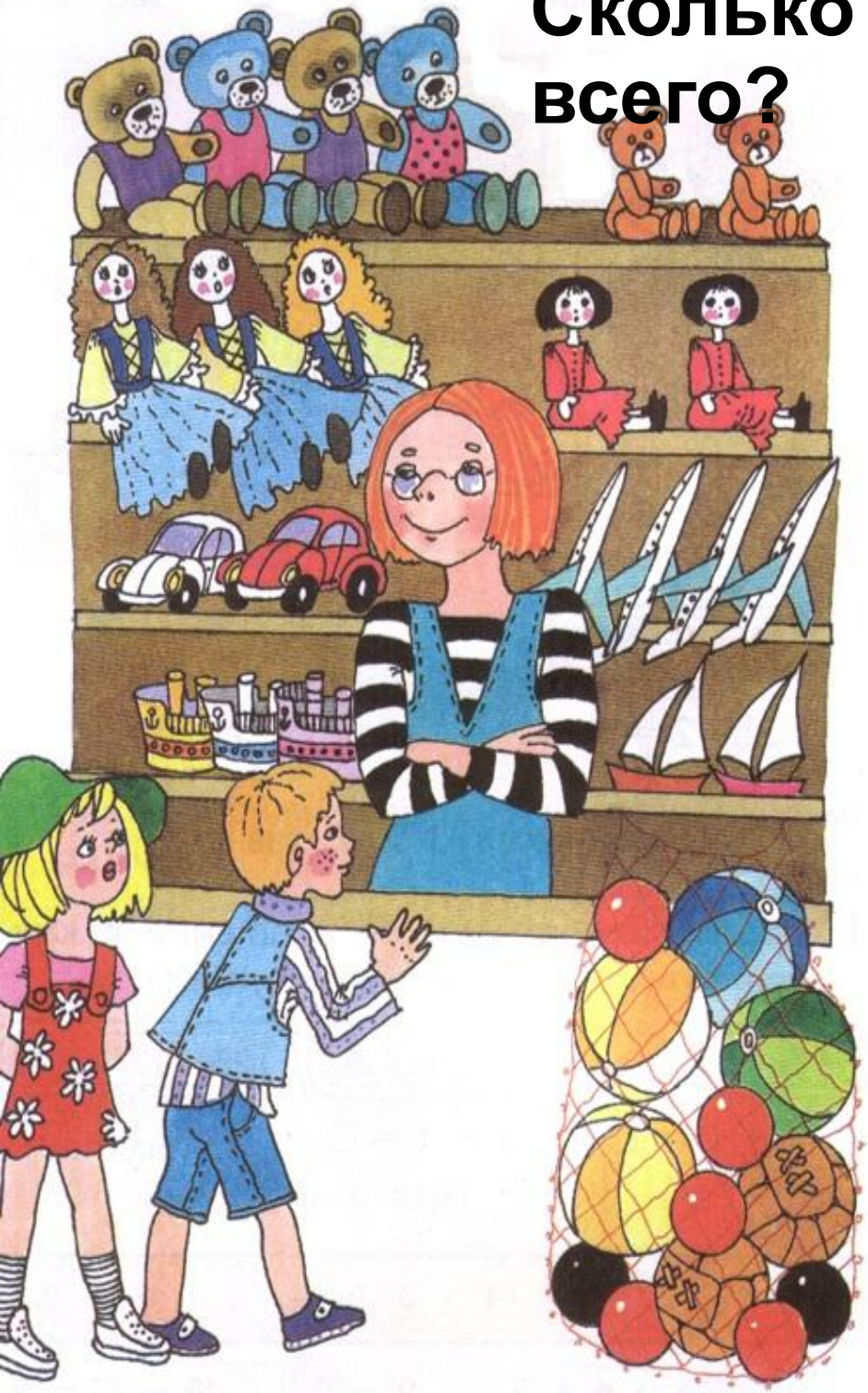

Сколько машин и самолетов всего?

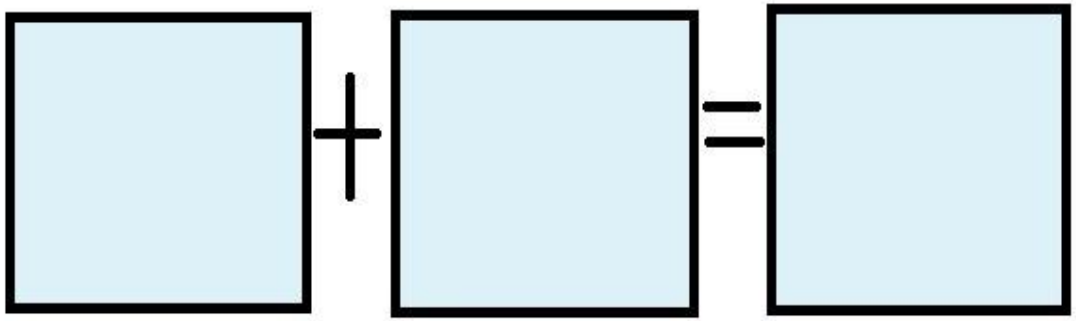

На сколько самолетов больше, чем машин?

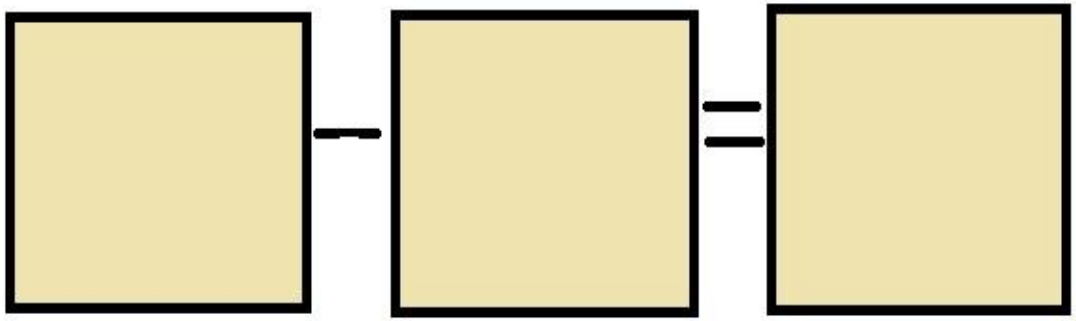

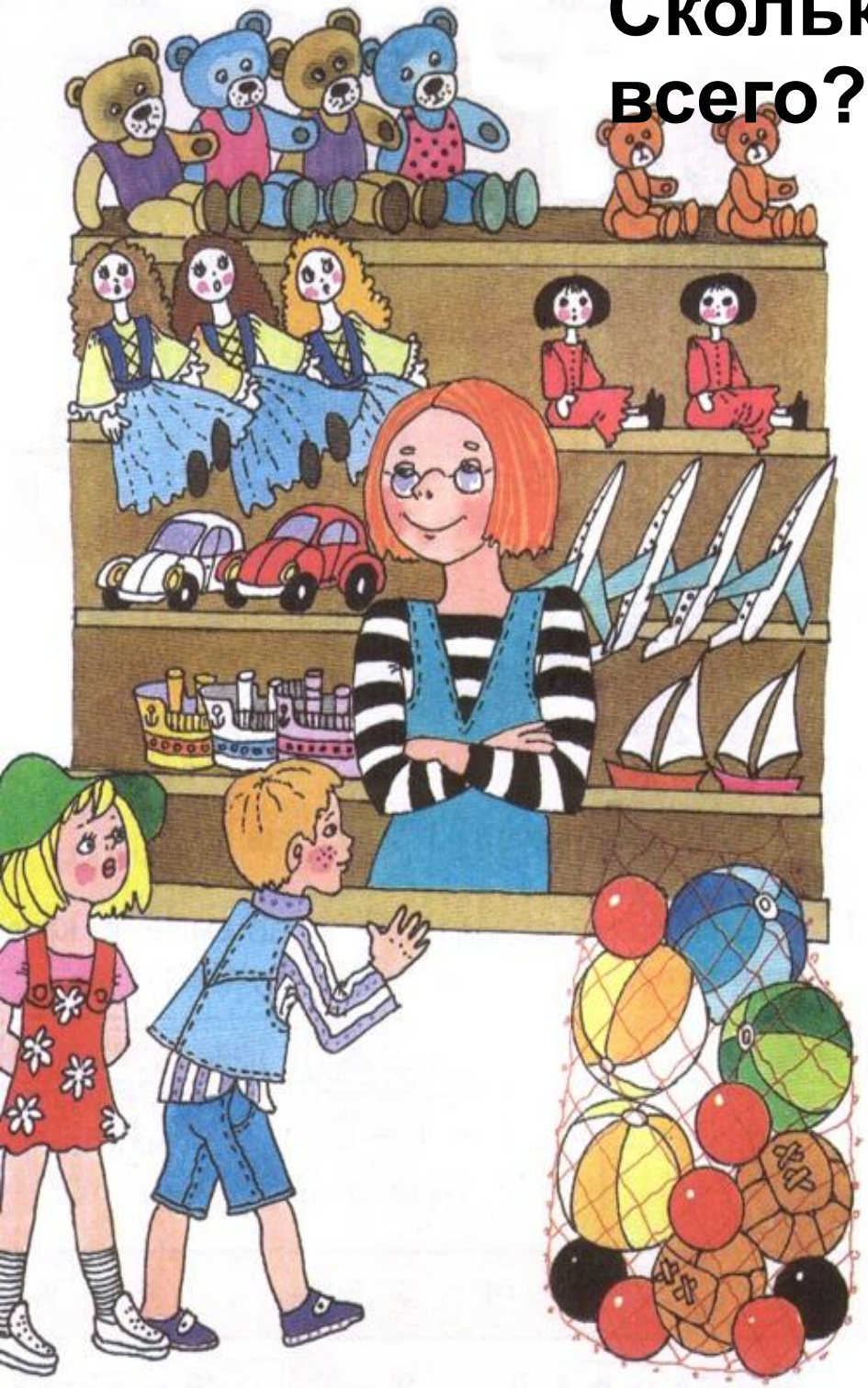

Сколько корабликов и лодок всего?

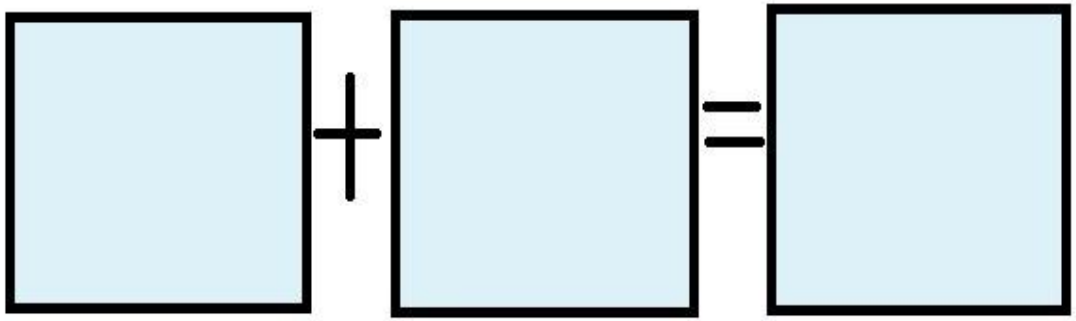

На сколько корабликов больше лодок?

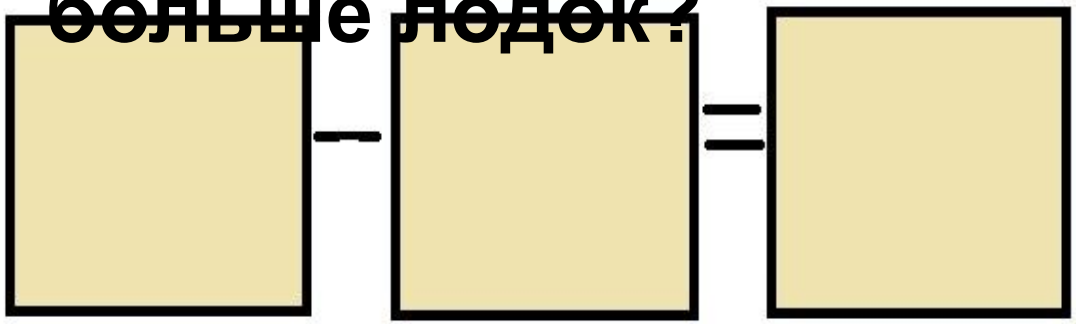

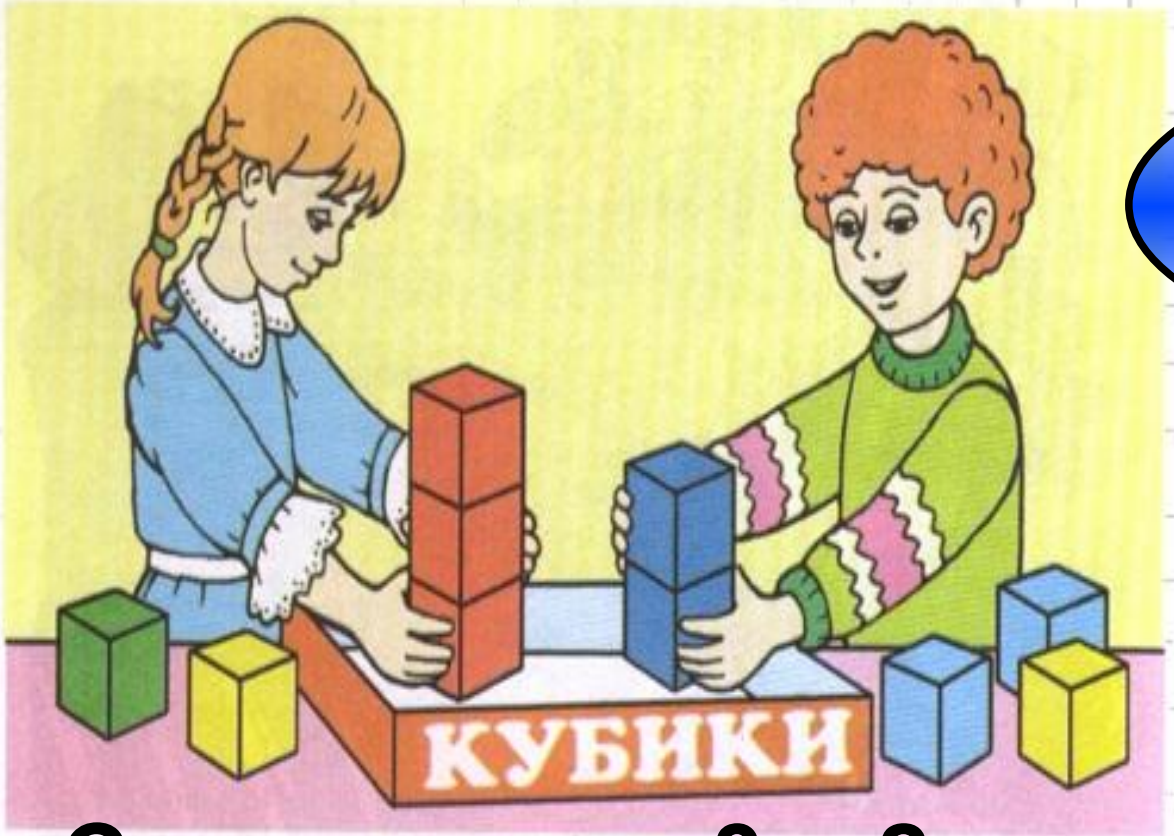

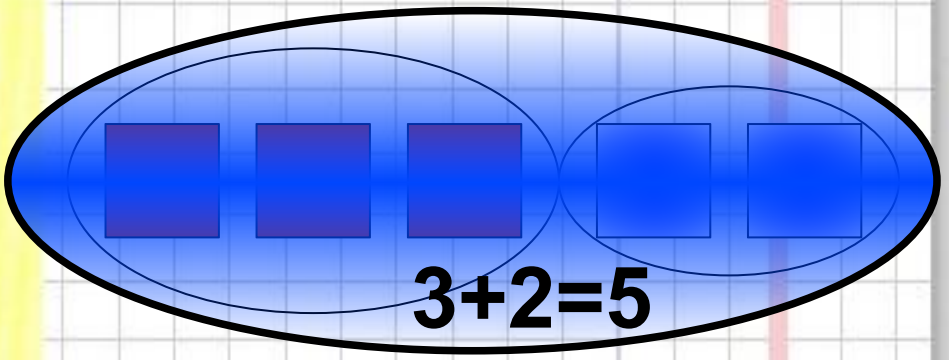

3-слагаемое
2-слагаемое
5-сумма

Сумма чисел 3 и 2 равна 5 3+2-сумма

Назовите первое и второе слагаемые в каждой сумме и вычислите эти суммы

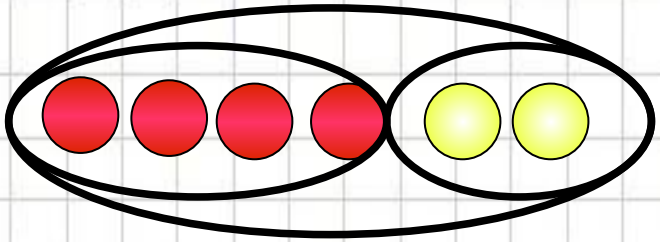

4+2=□

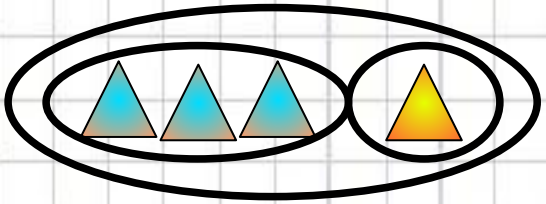

3+1=□

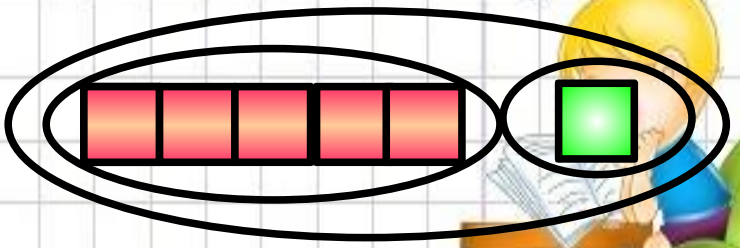

5+1=□

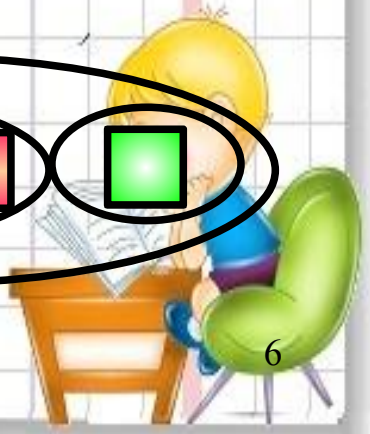

Самостоятельная работа

2+2=

0+2=

4+2=

6-2=

9-2=

7-2=

10-□=8

□-2=6

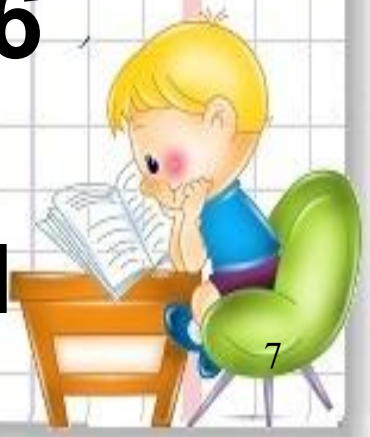

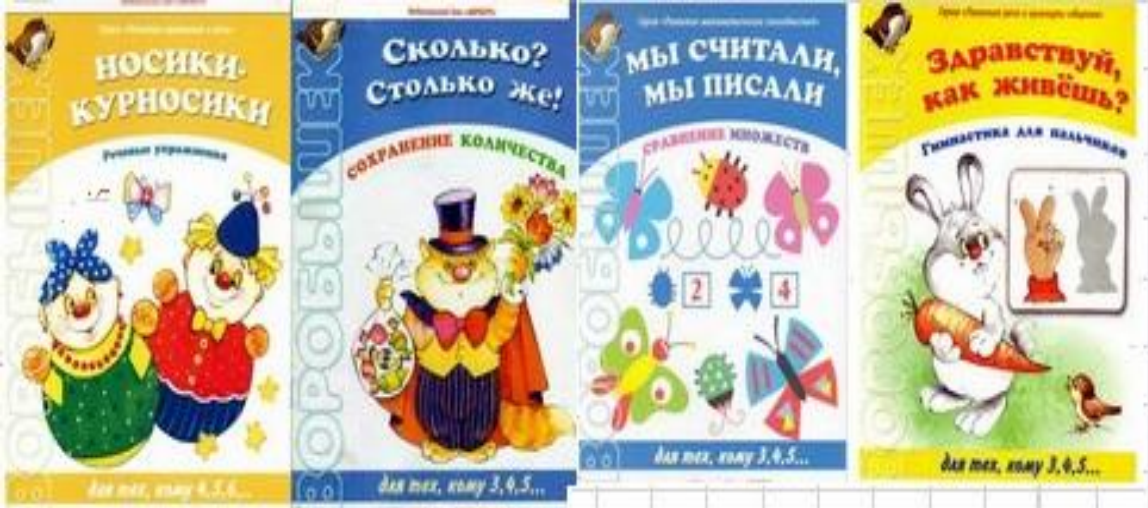

1+1 2+1 2+2 3+1 3+2 4+1

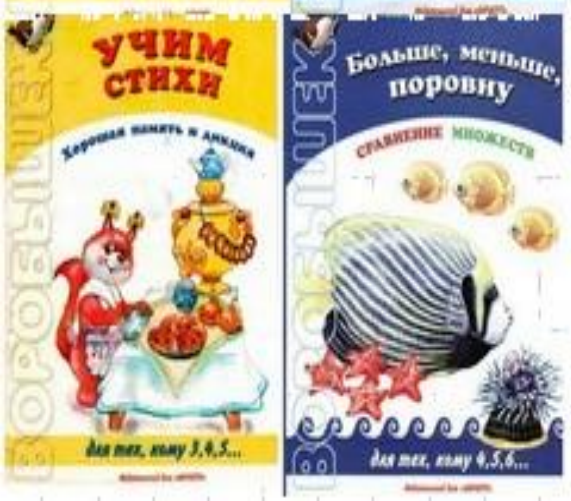

У Васи было
6 книг

Ему подарили
ещё
2 книги

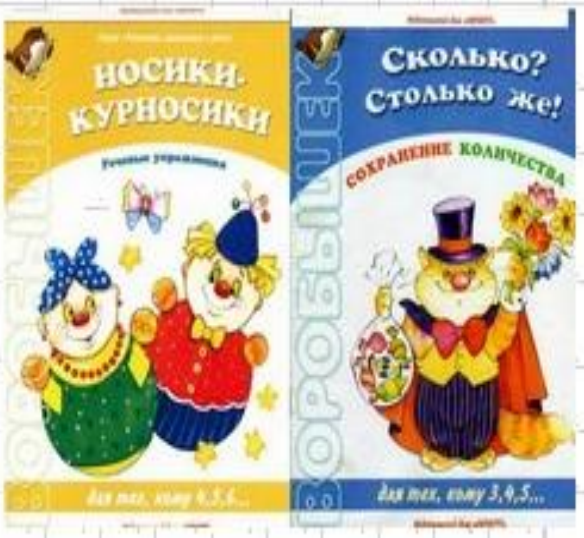

Сколько книг стало у Васи?

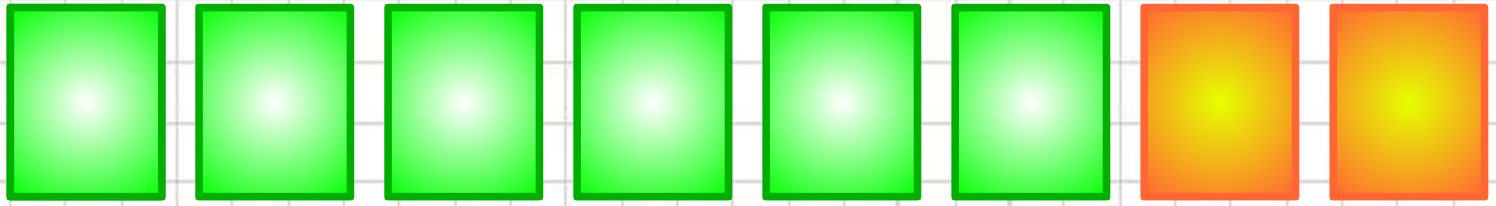

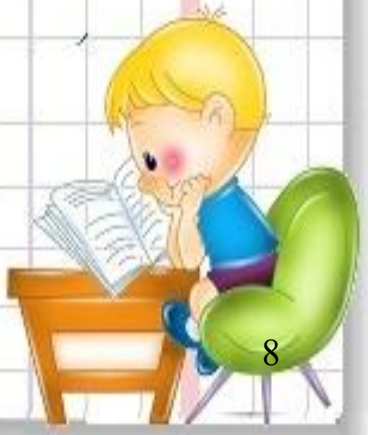

У Лены было

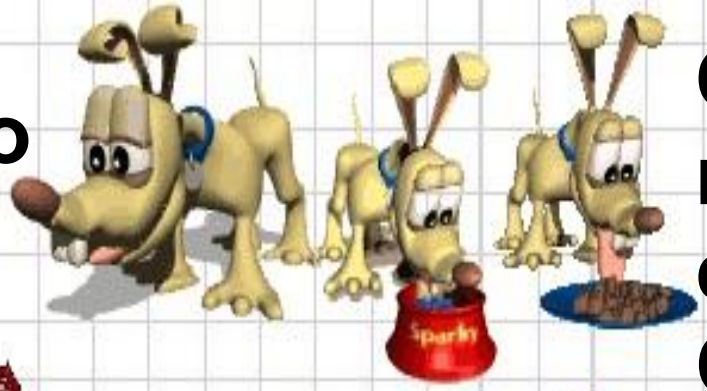

Она подарила подруге 1 собачку. Сколько собачек осталось у Лены?

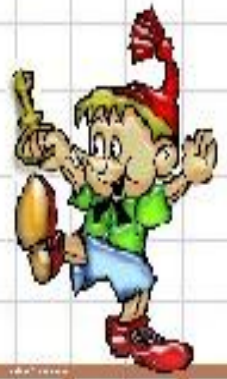

4+2

8-2

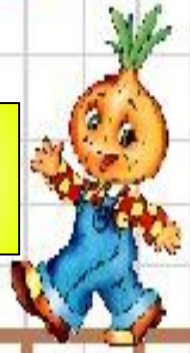

1	2	3	4	5	6	7	8	9	10

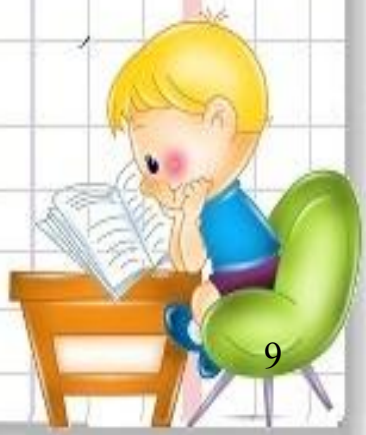

Буратино и Чиполлино прибавляли и вычитали 2. Кто ошибся и в чём?