Конкурсный урок математика 2 класс

Учитель начальных классов
МОУ многопрофильная гимназия № 12 г. Читы
Позднякова Елена Николаевна

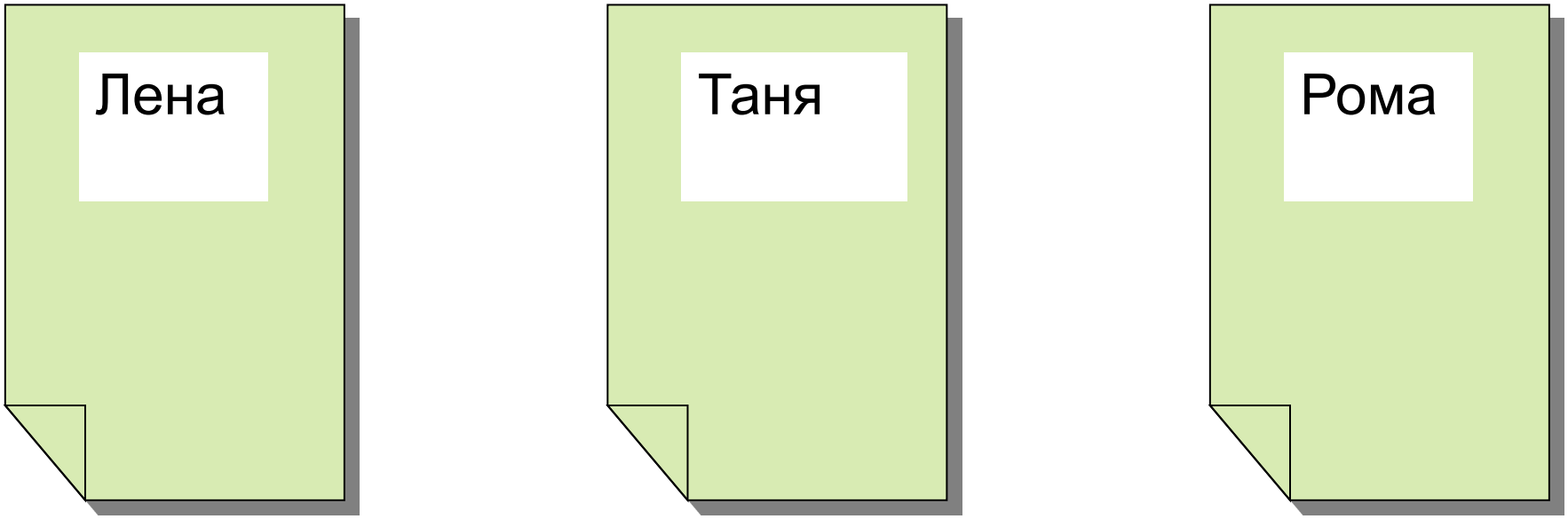

У Ромы не «3», а у Лены не «3» и не «5».

Кто какую отметку получил?

Проверь себя!

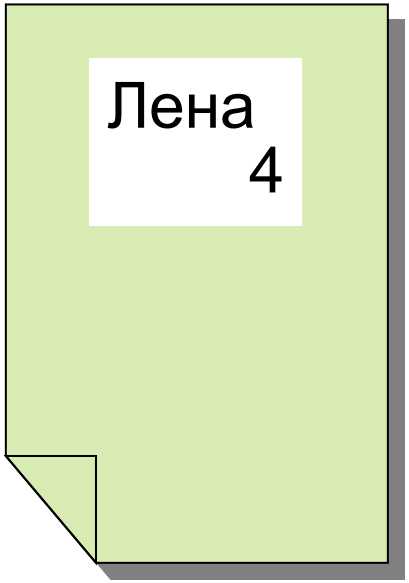

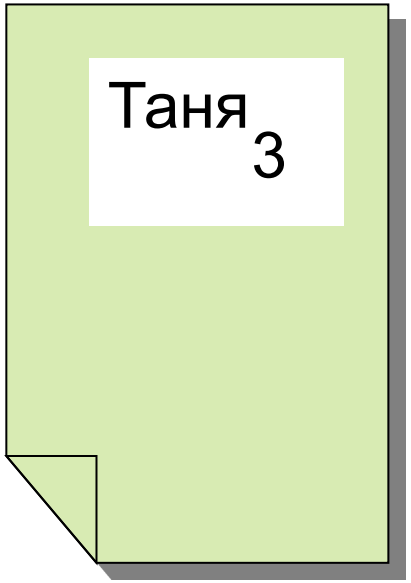

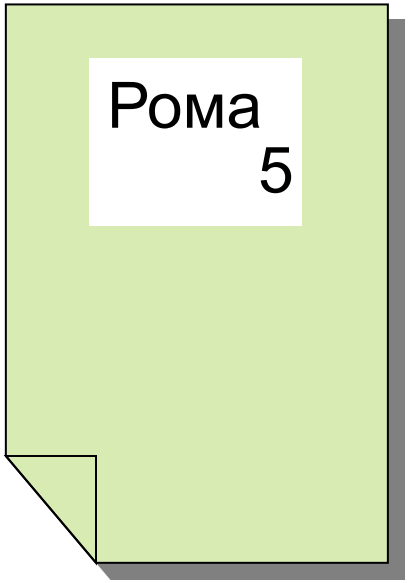

Запомни!

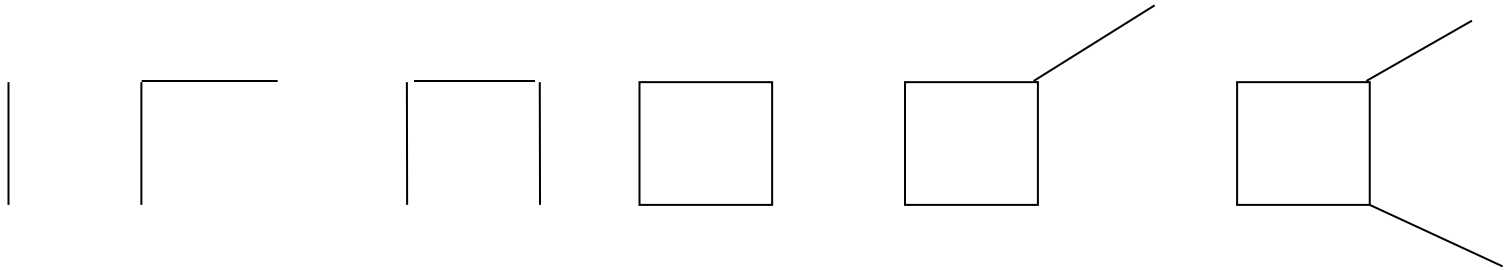

Проверь себя!

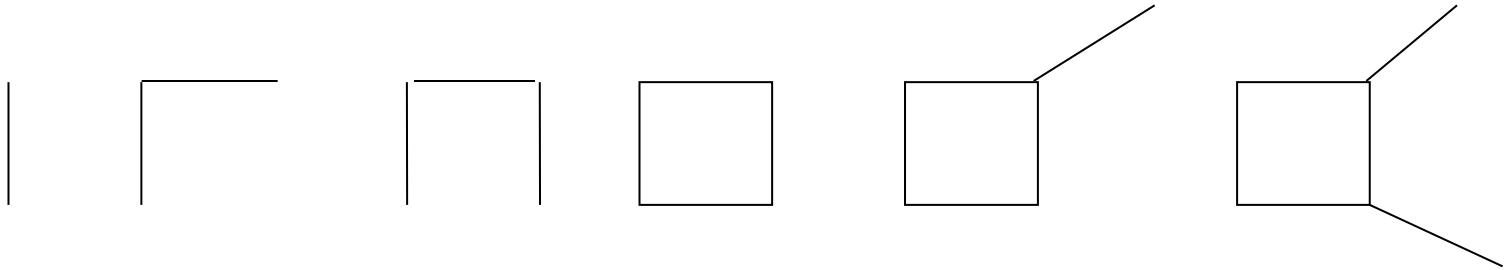

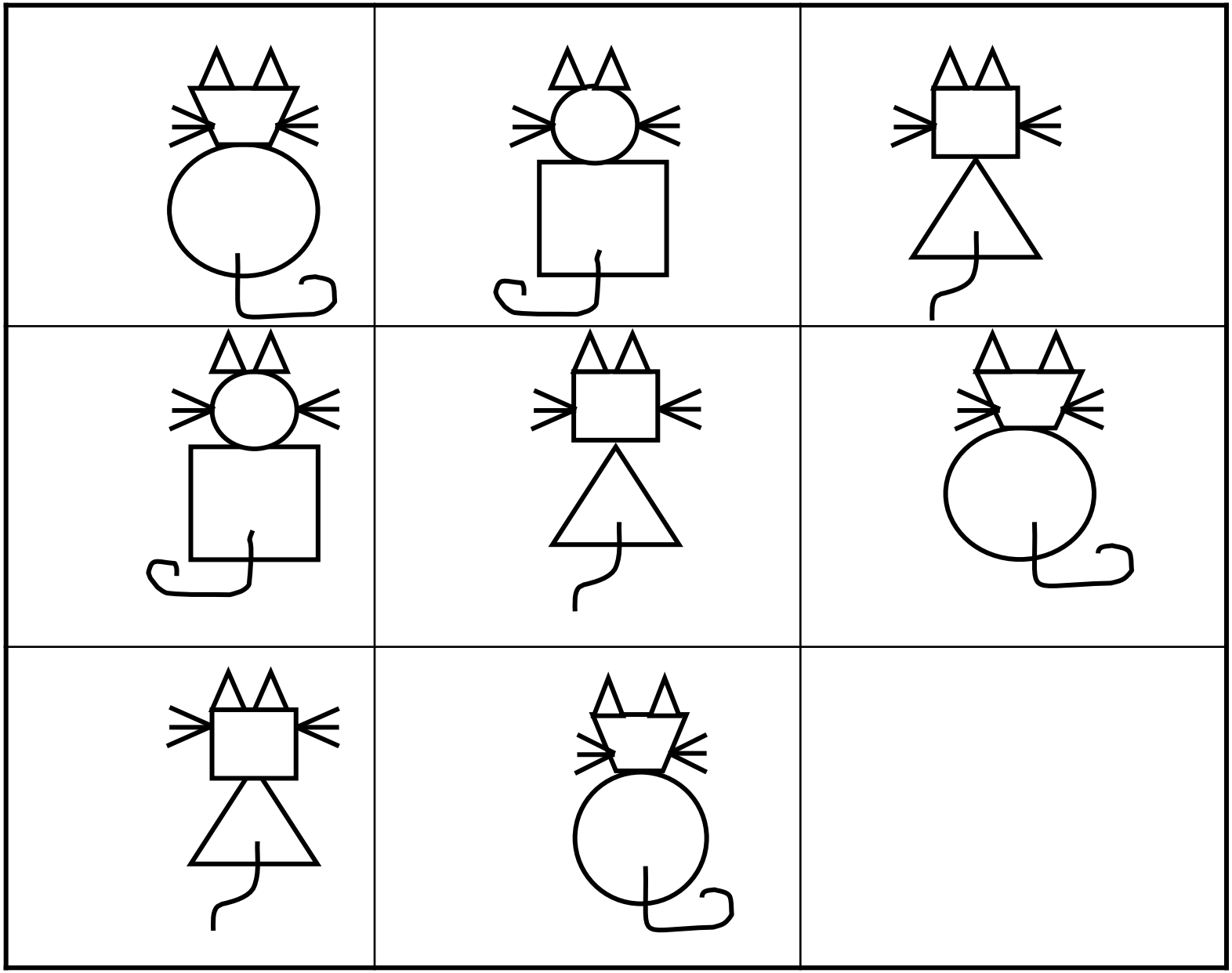

Проверь себя!

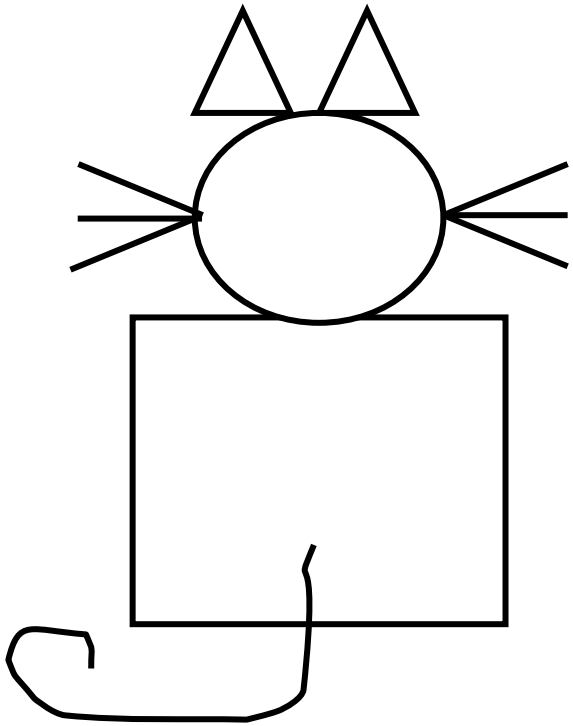

Какую из этих схем составила Таня?

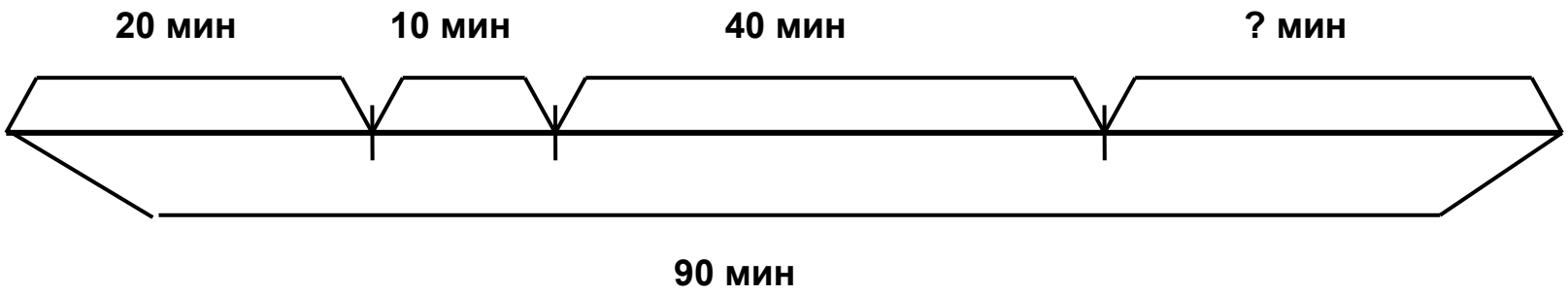

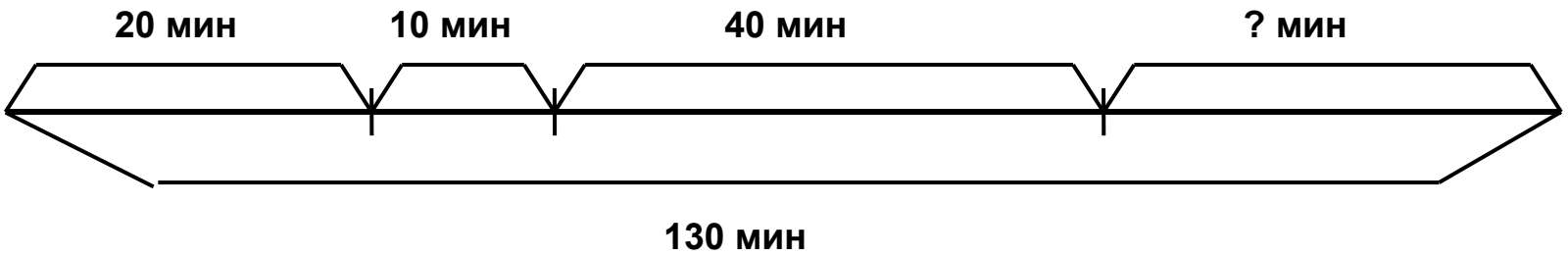

<u>I способ:</u>

90 - (20 + 10 + 40) = 20 (мин)

<u>II способ</u>:

90 – 20 – 10 – 40 = 20(мин)

<u>III способ:</u>

20 + 10 + 40 + X = 90

70 + x = 90

Волшебник Ум!

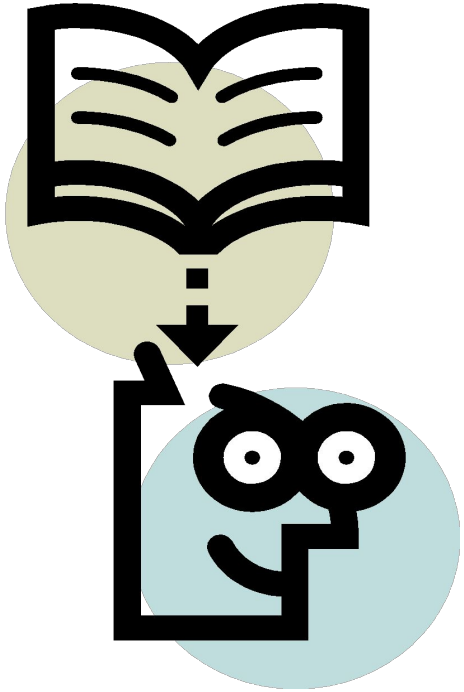

Цените этого волшебника, но не позволяйте ему лениться, тренируйте его – у него неограниченные возможности. И если вы с ним подружитесь, то он поможет вам открывать тайны, а их так много.