Падунская СОШ, филиал МАОУ «СОШ № 4»

Урок математики в 1 классе

Тема: «ЧИСЛА ОТ 11 ДО 20»

Автор презентации:
О.В. Булгакова,
учитель начальных классов

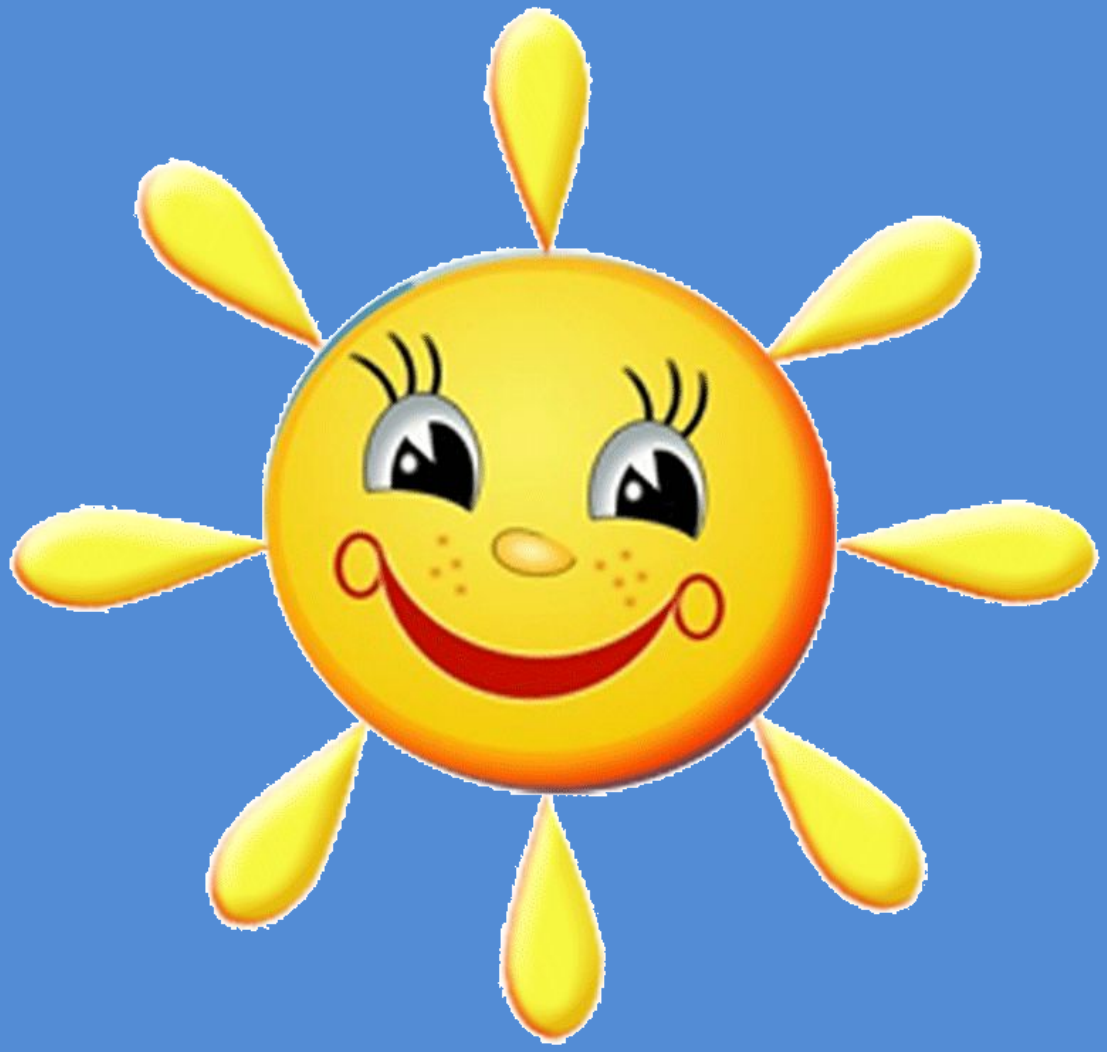

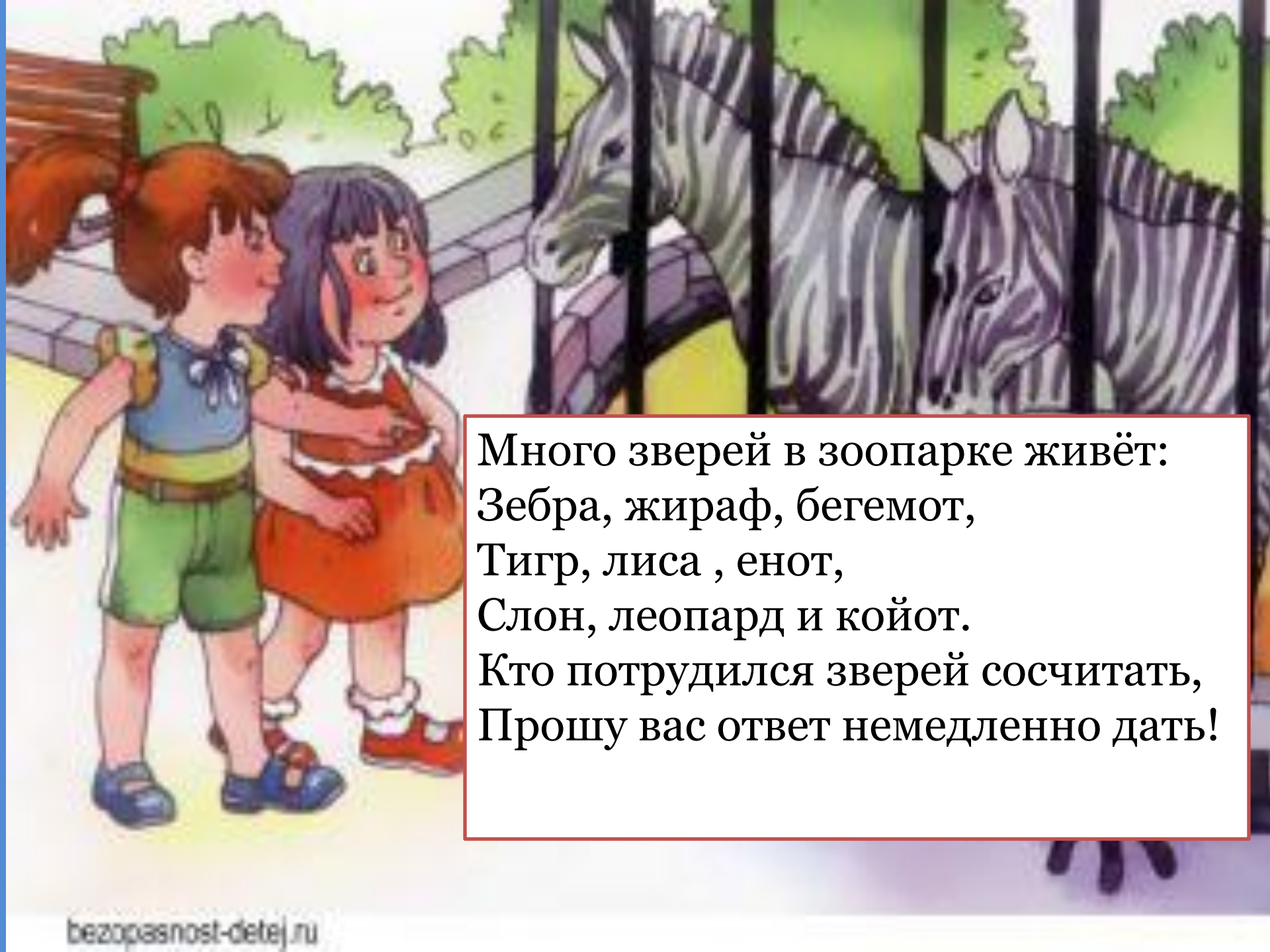
Много зверей в зоопарке живёт:
Зебра, жираф, бегемот,
Тигр, лиса , енот,
Слон, леопард и койот.
Кто потрудился зверей сосчитать,
Прошу вас ответ немедленно дать!
bezopasnost-detej.ru

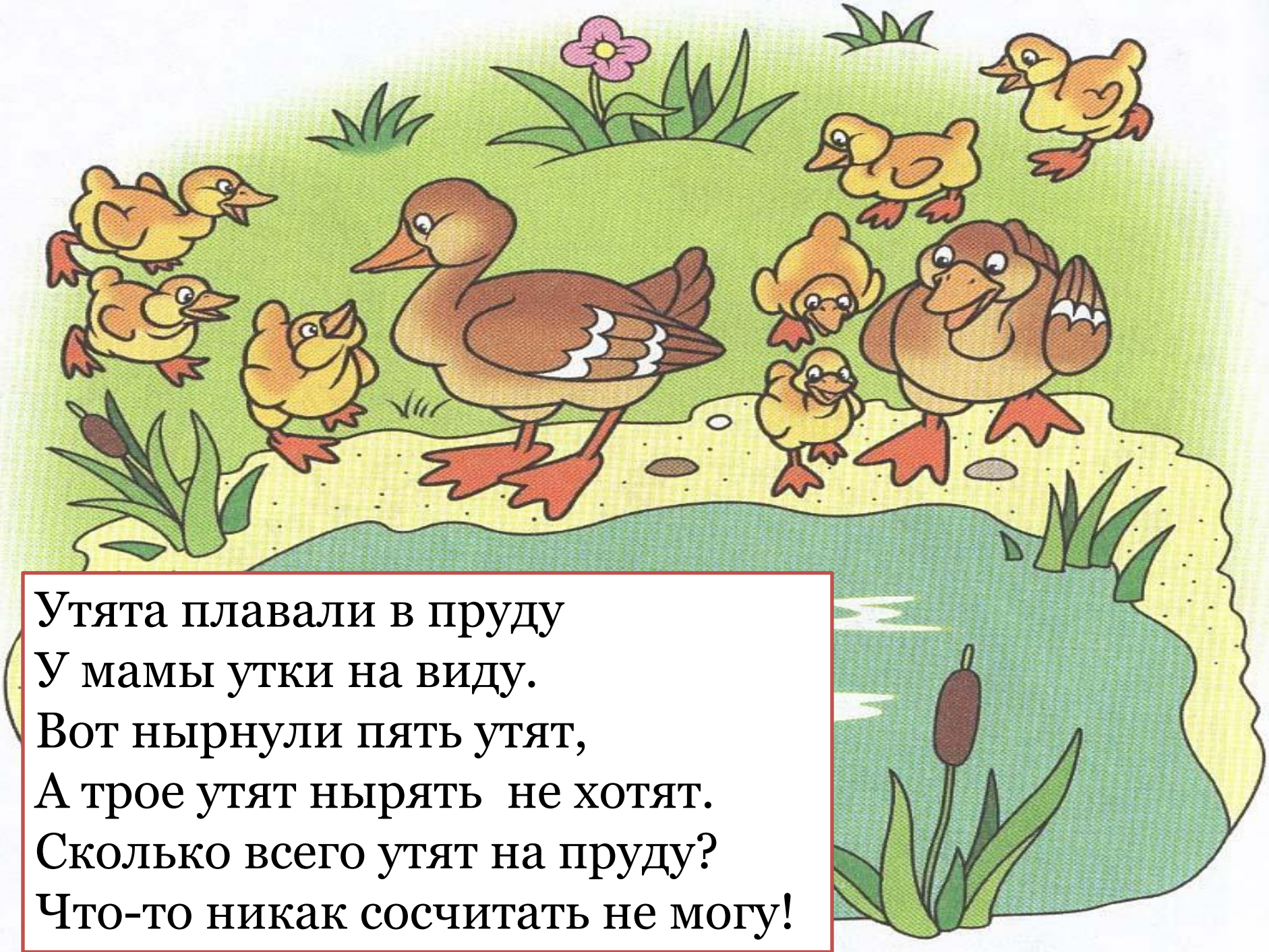

Утята плавали в пруду
У мамы утки на виду.
Вот нырнули пять утят,
А трое утят нырять не хотят.
Сколько всего утят на пруду?
Что-то никак сосчитать не могу!

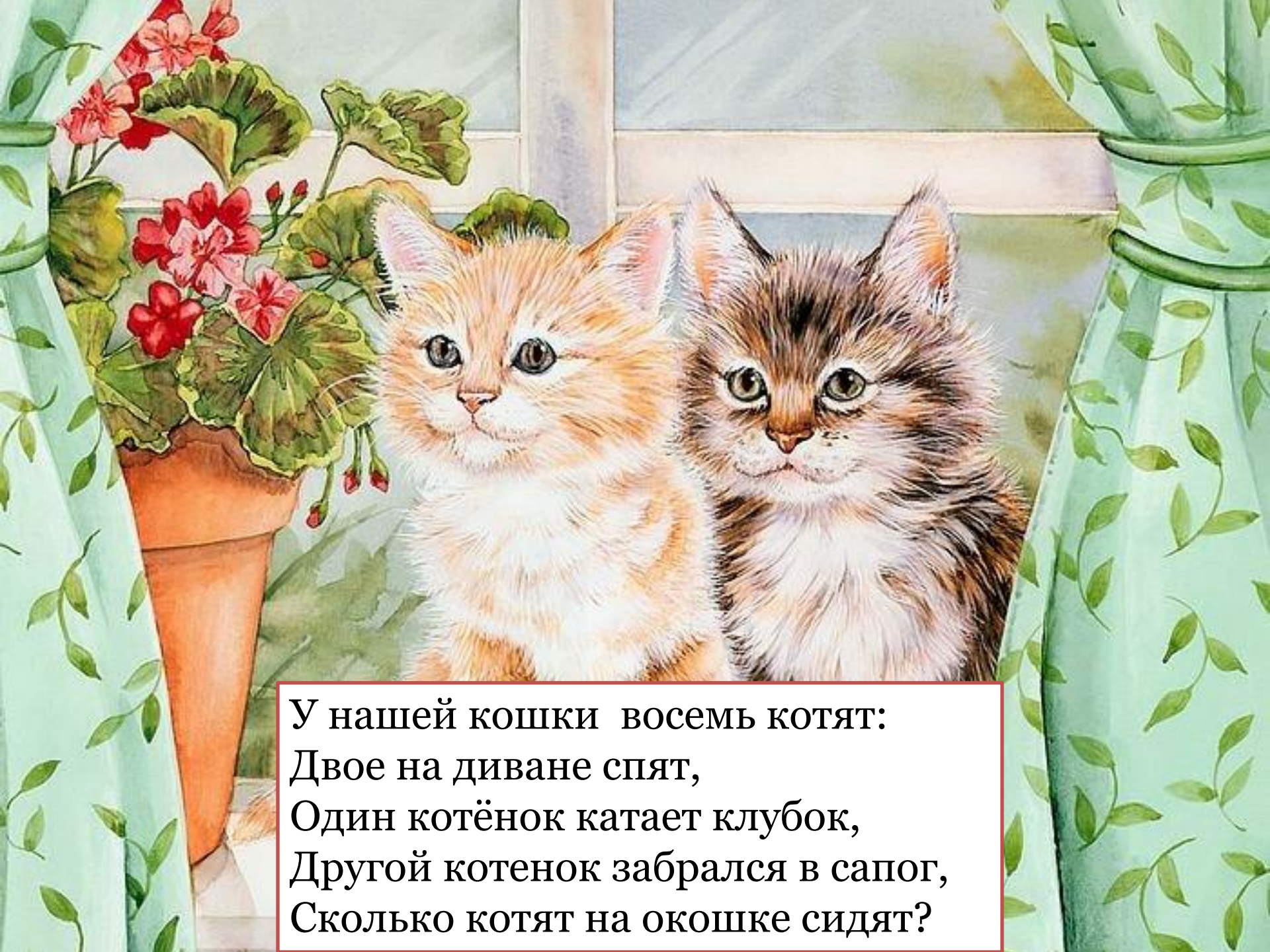

У нашей кошки восемь котят:
Двое на диване спят,
Один котёнок катает клубок,
Другой котенок забрался в сапог,
Сколько котят на окошке сидят?

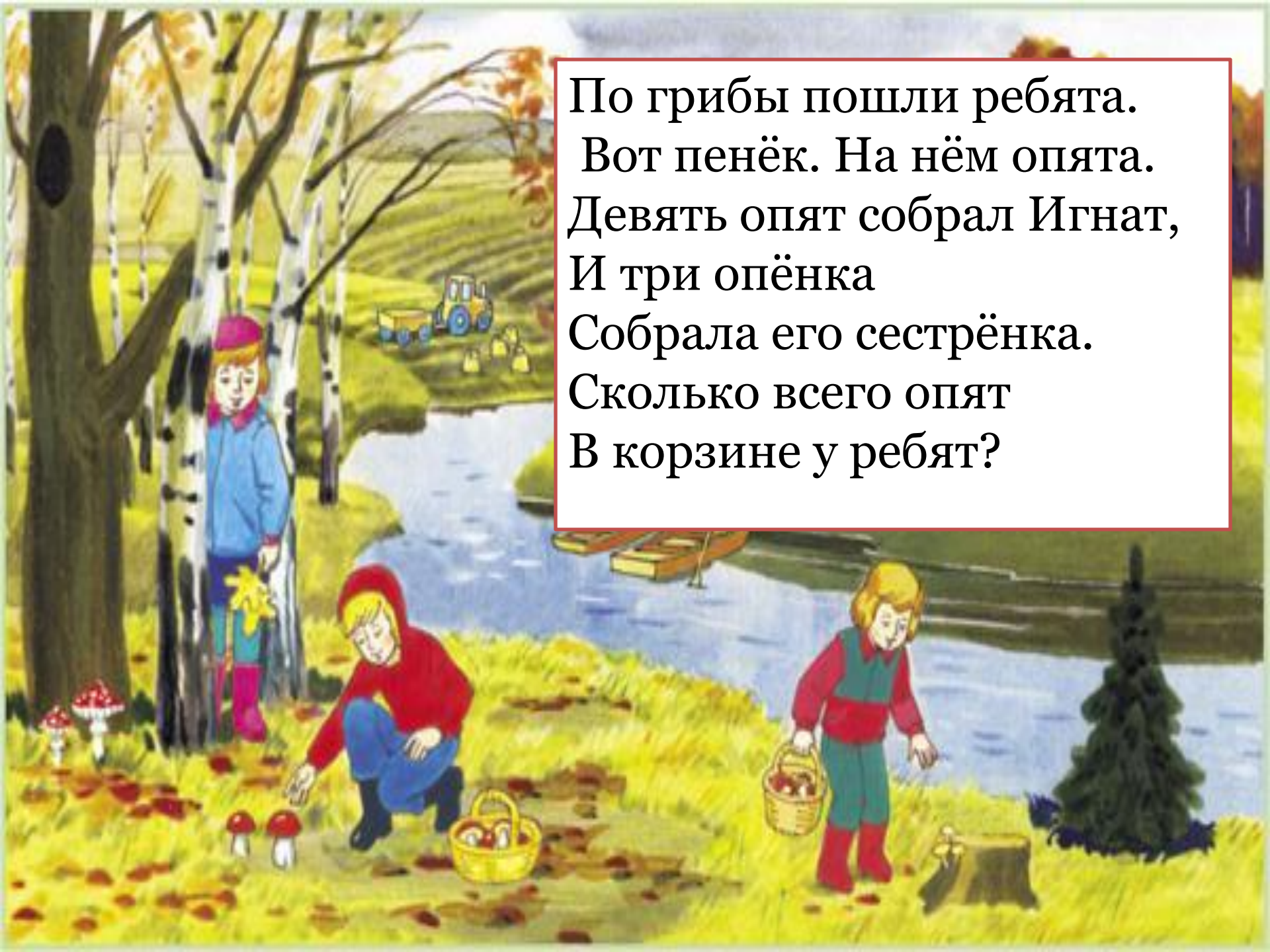

По грибы пошли ребята.
Вот пенёк. На нём опята.
Девять опят собрал Игнат,
И три опёнка
Собрала его сестрёнка.
Сколько всего опят
В корзине у ребят?

Сообщение темы урока

11 12 13 14 15 16 17 18 19 20

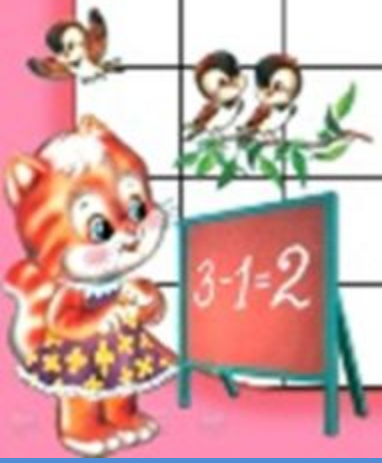

Сообщение темы урока

Тема: «ЧИСЛА ОТ 11 ДО 20»

Цели:

- *познакомимся с числами второго десятка;*
- *будем учиться читать их, записывать,*
- *познакомимся с составом чисел от 11 до 20.*

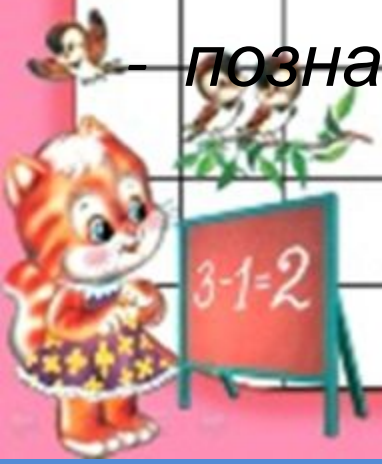

– Прочитайте числа на гибком метре, которые расположены правее десяти.

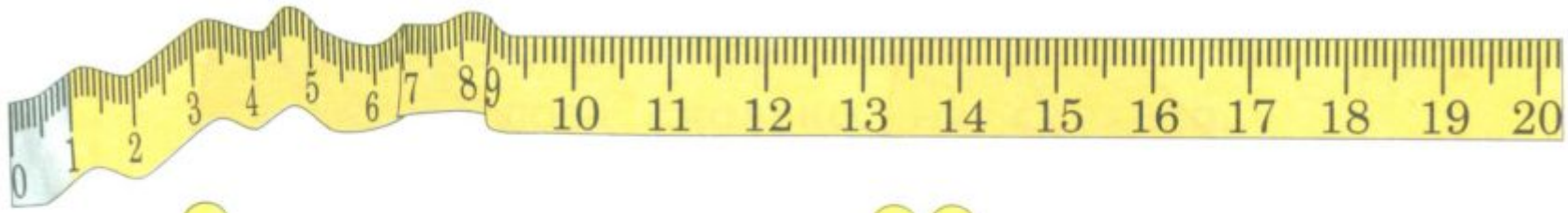

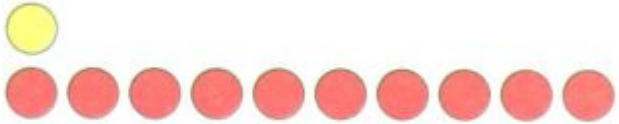

11 это 10 и 1

Одиннадцать

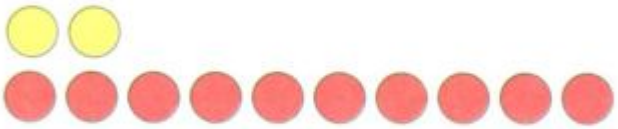

12 это 10 и 2

Двенадцать

Работа по учебнику № 1

1. Прочитай и дополни записи.

	13 это 10 и 3	тринадцать
	14 это 10 и 4	четырнадцать
	15 это 10 и ☐	пятнадцать
	☐☐ это 10 и 6	шестнадцать
	☐☐ это 10 и 7	семнадцать
	18 это ☐ и ☐	восемнадцать
	19 это ☐ и ☐	девятнадцать
	20 это 10 и 10	двадцать

Работа по учебнику № 2

Сколько? Объясни, как получить ответ.

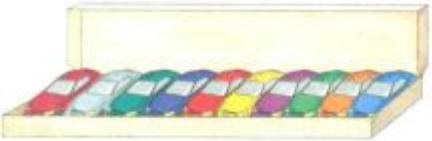

10 и 4 это 14

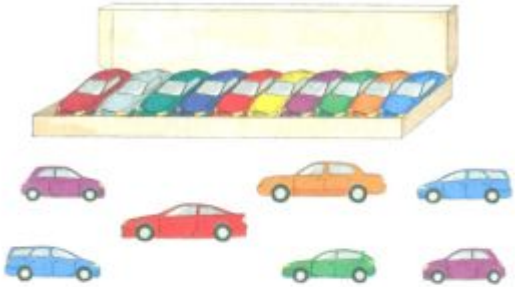

10 и ☐ это ☐

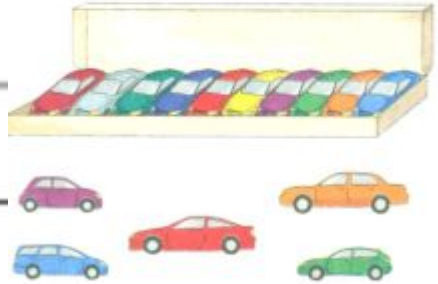

☐ и ☐ это 15

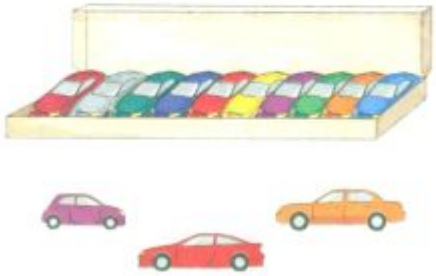

☐ и ☐ это ☐

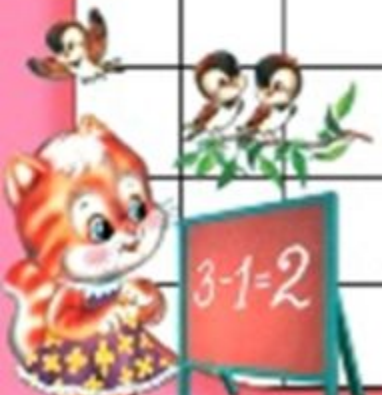

Работа в парах

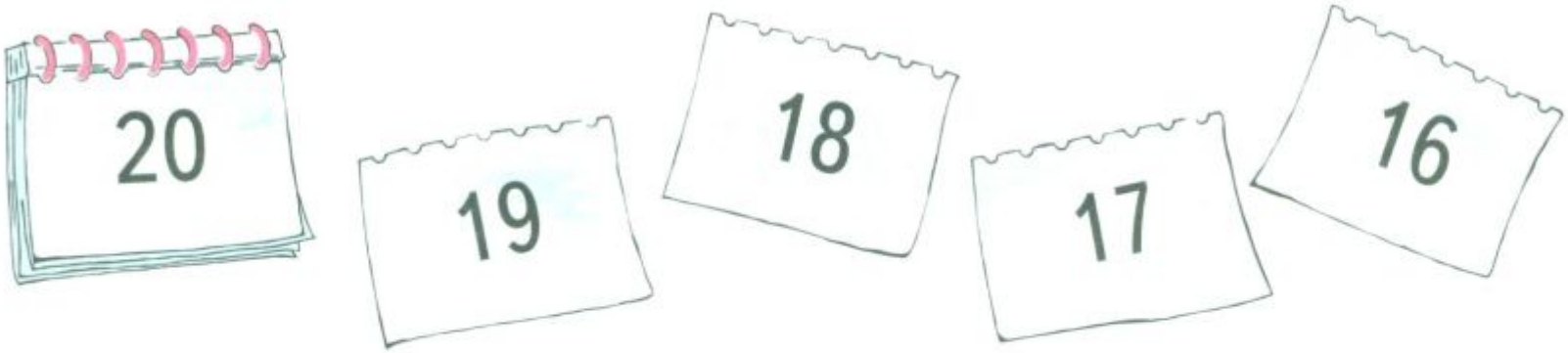

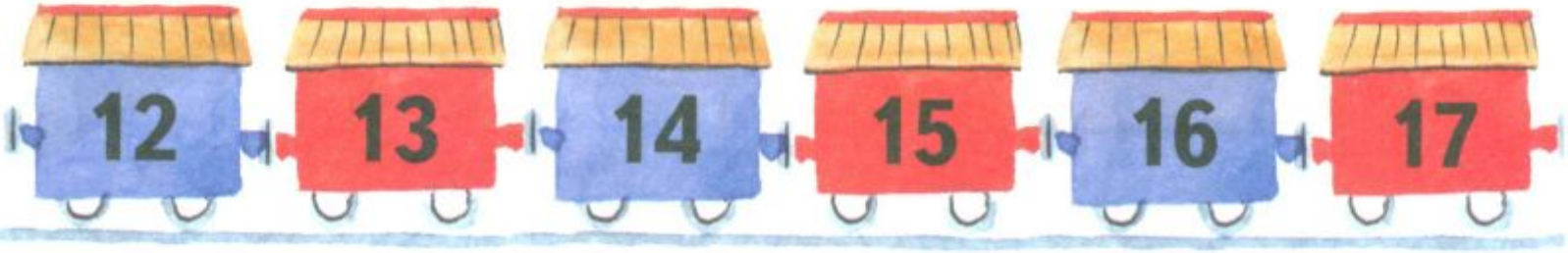

Назови числа.

Работа в парах

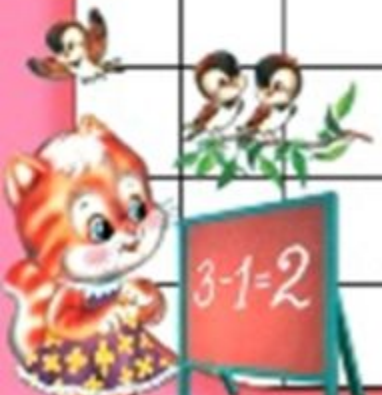

9, 8, 7, 6, 5, 4, ...

11, 12, 13, 14, 15, 16, ...

Игра «Молчанка»

В букете **тринадцать** ромашек.
Моей сестре **четырнадцать** лет.
В клетке **восемнадцать** крольчат.
Бабушка прочитала Кате **пятнадцать** сказок.
У Димы в альбоме **семнадцать** марок.
В шахматы играют **шестнадцать** учеников.

Физминутка

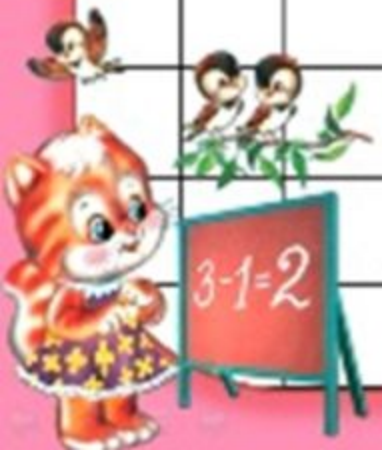

1, 2,3, 4, 5!
Все умеем мы считать,
Отдыхать умеем тоже:
Руки за спину положим,
Голову поднимем выше,
И легко-легко подышим.

Раз – подняться, потянуться,
Два – согнуться, разогнуться.
Три – в ладоши три хлопка,
Головою тори кивка.
На четыре - руки шире,
Пять – руками помахать,
Шесть – за парту сесть опять.

Работа в тетради № 1

Сколько?

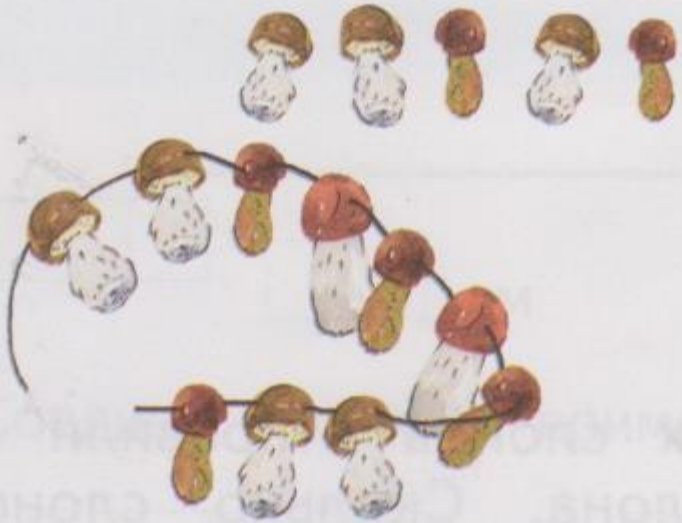

10 и ☐ это ☐☐

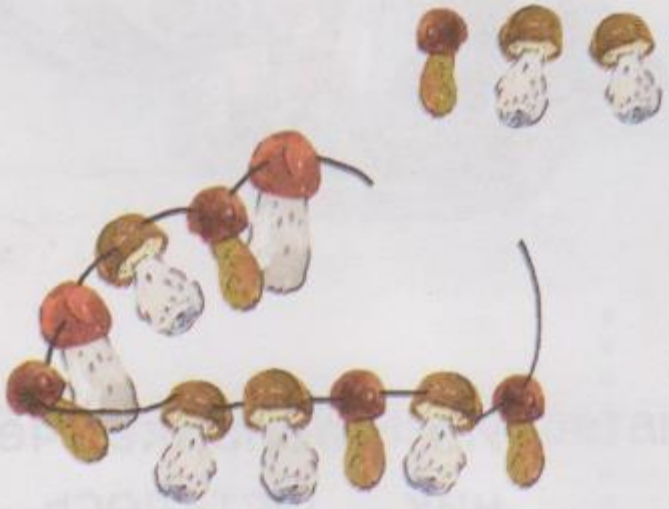

10 и ☐ это ☐☐

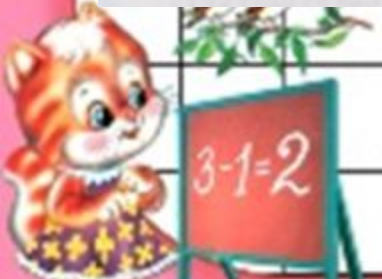

Работа по тетради № 2

Сколько?

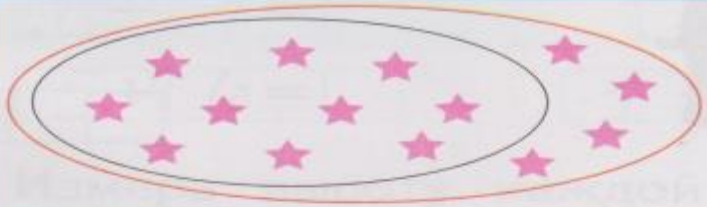

10 и 4 это 14

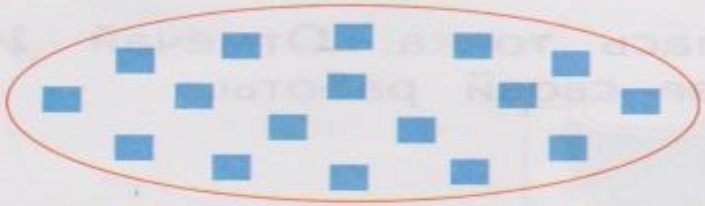

10 и ☐ это ☐☐

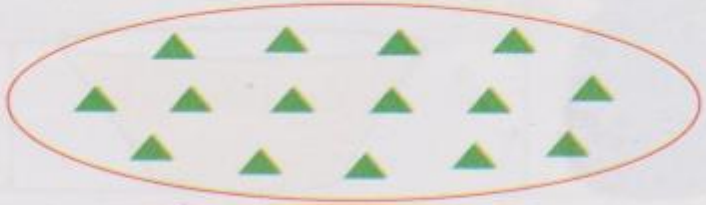

10 и ☐ это ☐☐

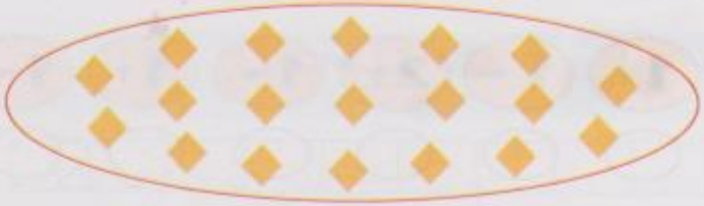

10 и ☐ это ☐☐

Самостоятельная работа

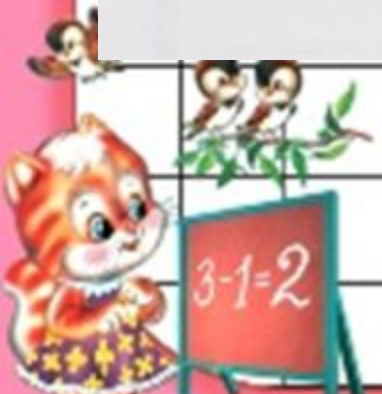

Витя записал в таблицу числа от 1 до 17. Какое число он пропустил?

10	5	2	13
1	9	15	7
12	17	3	6
4	11	8	16

Работа в тетради № 4

Запиши пропущенные числа.

10 11 ☐☐ 13 ☐☐ 15 ☐☐ 17 ☐☐ 19 20

20 ☐☐ 18 ☐☐ 16 ☐☐ 14 ☐☐ ☐☐ ☐☐ 10

Работа по тетради № 5

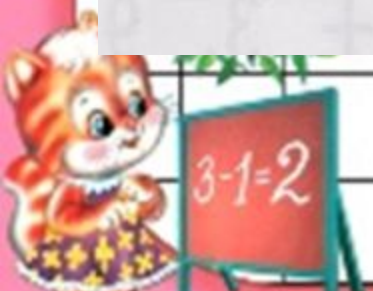

Дополни записи.

18 это 10 и 8	12 это ☐☐ и ☐
18 = 10 + 8	12 = ☐☐ + ☐
18 − 10 = ☐	12 − 10 = ☐
18 − 8 = ☐☐	12 − 2 = ☐☐

Гимнастика для глаз

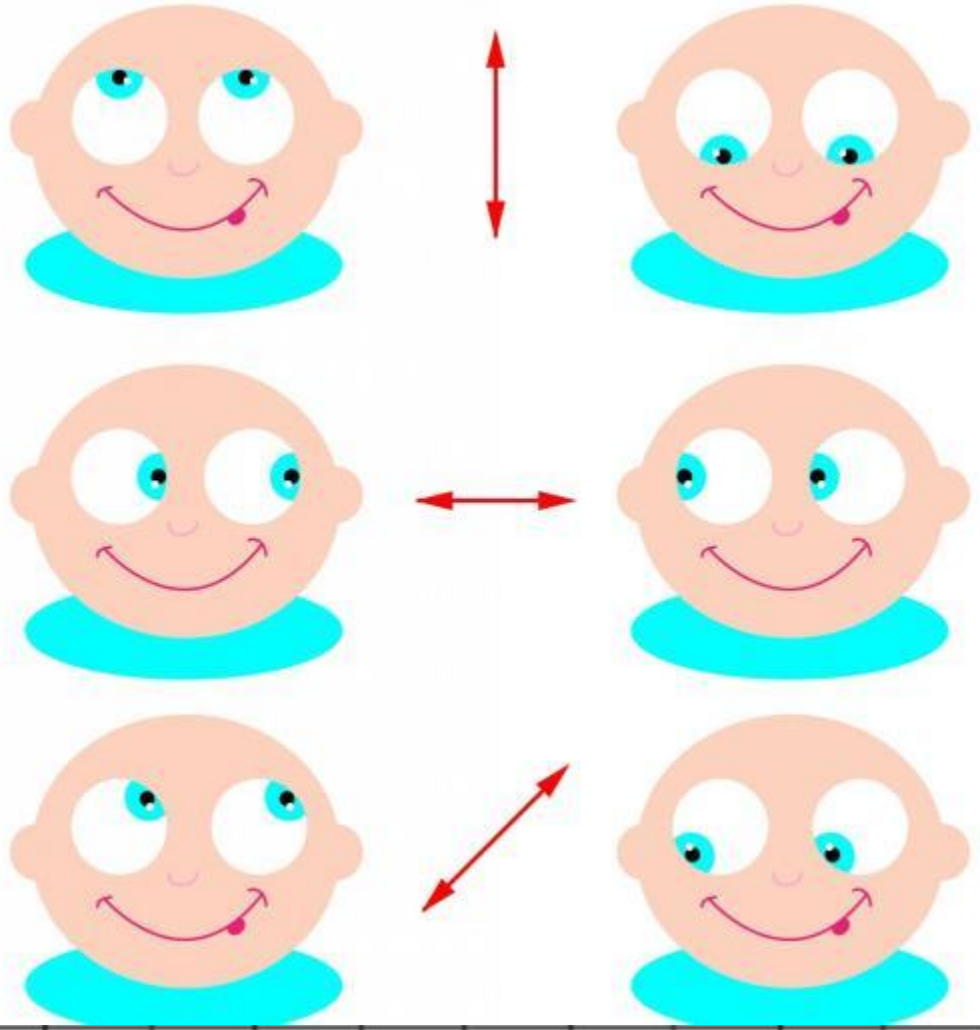

Закрепление изученного (работа на интерактивной платформе Учи. Ру)

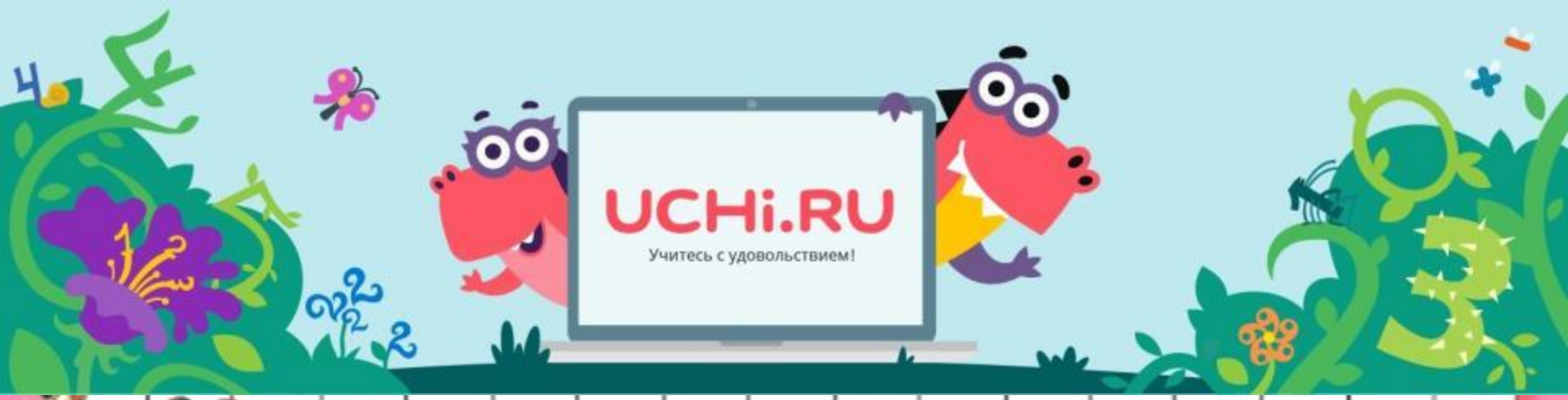

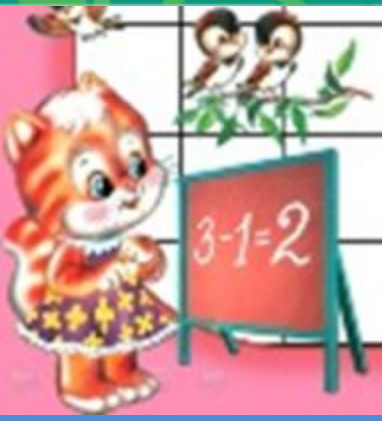

Рефлексия «Дерево знаний»

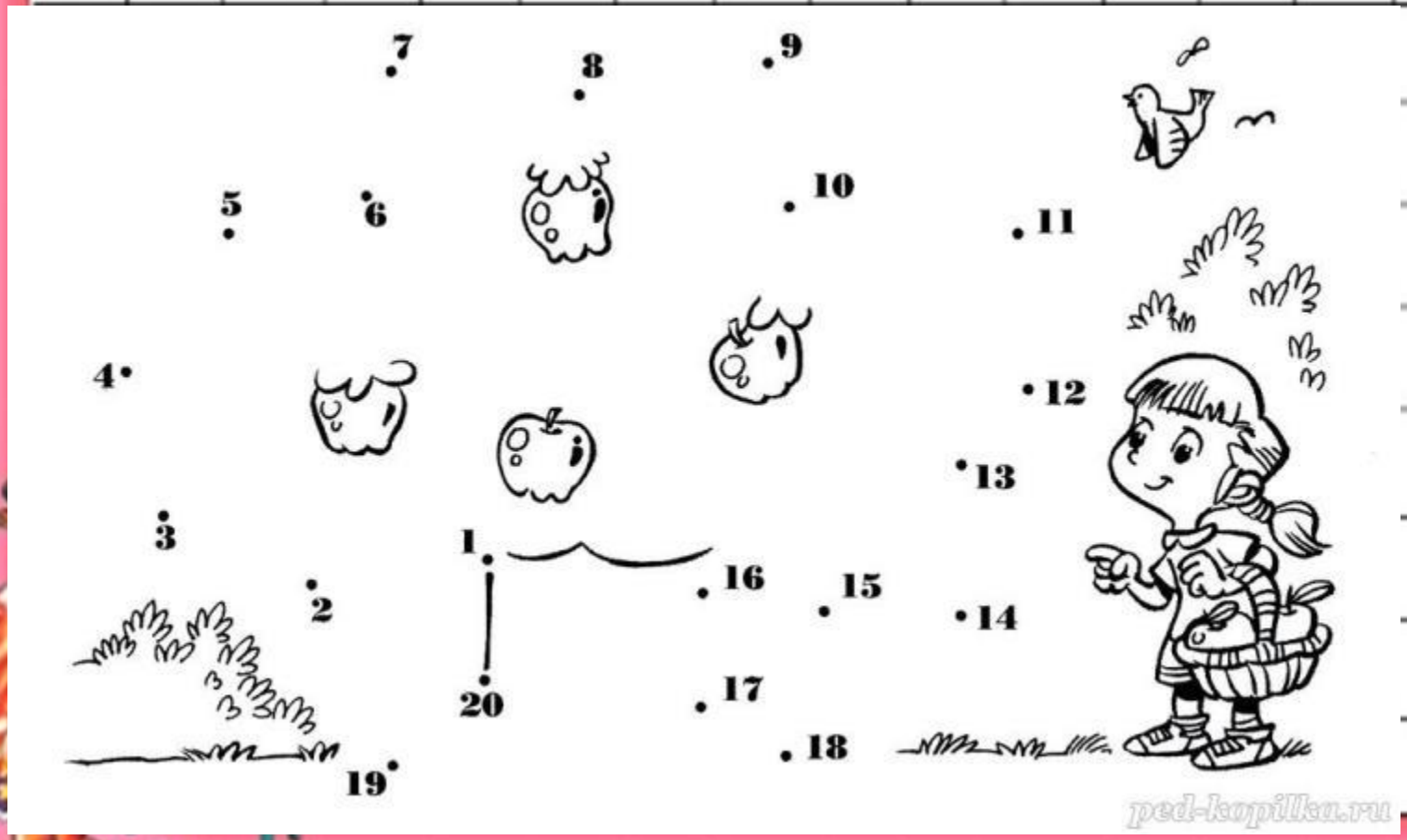

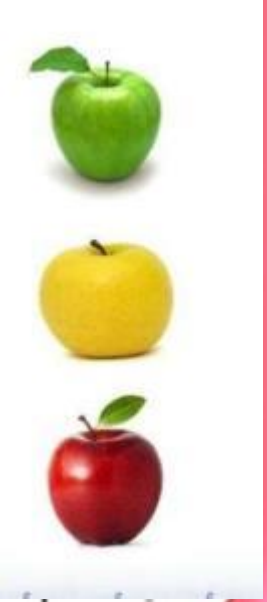

Мы сегодня всё сумели!
Всё смогли!
Мы сегодня …!

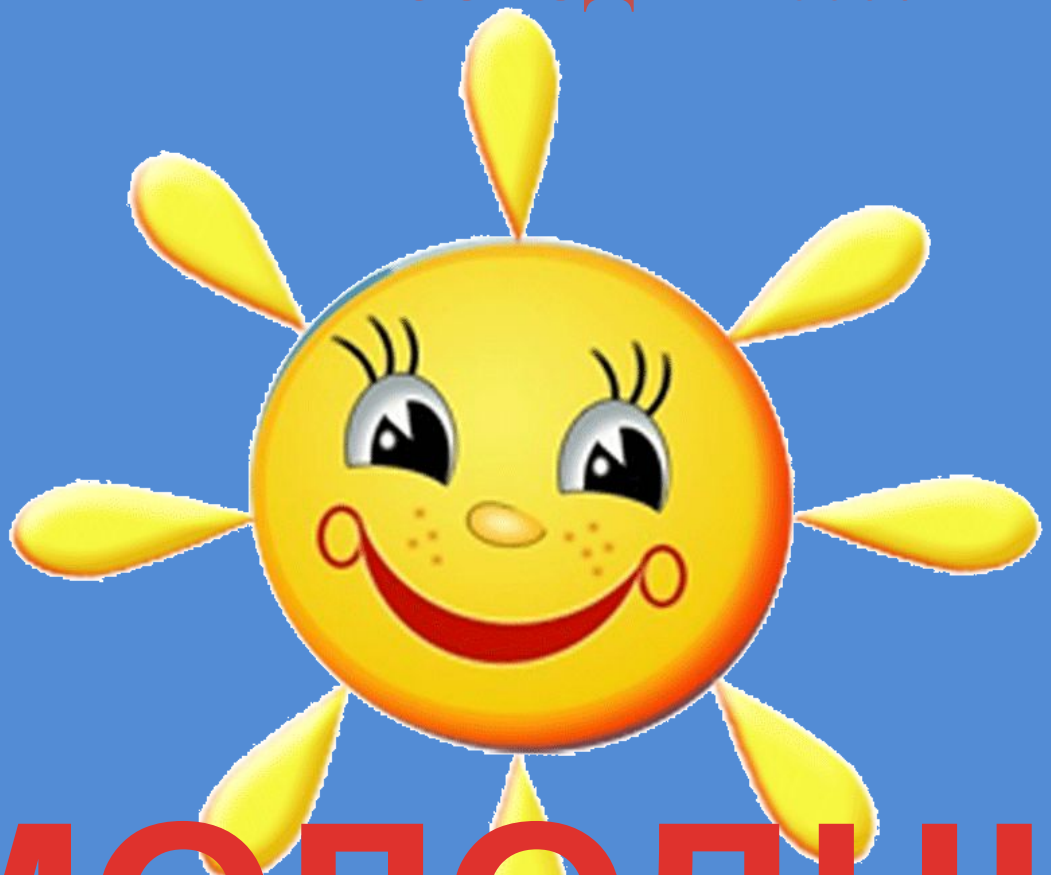

МОЛОДЦЫ!