Урок по математике в 3Б классе

Конкурс «Разминка»

28	20	12
		22

18	16	26
28	20	12
14	24	22

Конкурс «Разминка»

$$16 + 20 : 4 = 9$$

$$9 \cdot 10 - 7 = 27$$

$$(16 + 20) : 4 = 9$$

$$9 \cdot (10 - 7) = 27$$

Конкурс «Покупатель – продавец»

Наименование предмета	Цена	Количество предметов	Стоимость
Тетрадь			
Блокнот			
Краски			
Итого			

Наименование предмета	Цена	Количество предметов	Стоимость
Тетрадь	4 руб.	8 шт.	32 руб.
Блокнот	8 руб.	2 шт.	16 руб.
Краски	32 руб.	1 шт.	32 руб.
Итого			80 руб.

1) 4 * 2 = 8 (р.) – цена блокнота.
2) 8 * 4 = 32 (р.) – цена 1 набора красок.
3) 4 * 8 = 32 (р.) – стоимость 8 тетрадей.
4) 8 * 2 = 16 (р.) – стоимость 2 блокнотов.
5) 32 + 16 + 32 = 80 (р.) – стоимость покупки.
6) 100 – 80 = 20 (р.) – сдача с покупки.

Ответ: 100 рублей хватит на покупку 8 тетрадей, 2 блокнотов и 1 набора красок.

Конкурс «Занимательные клетки»

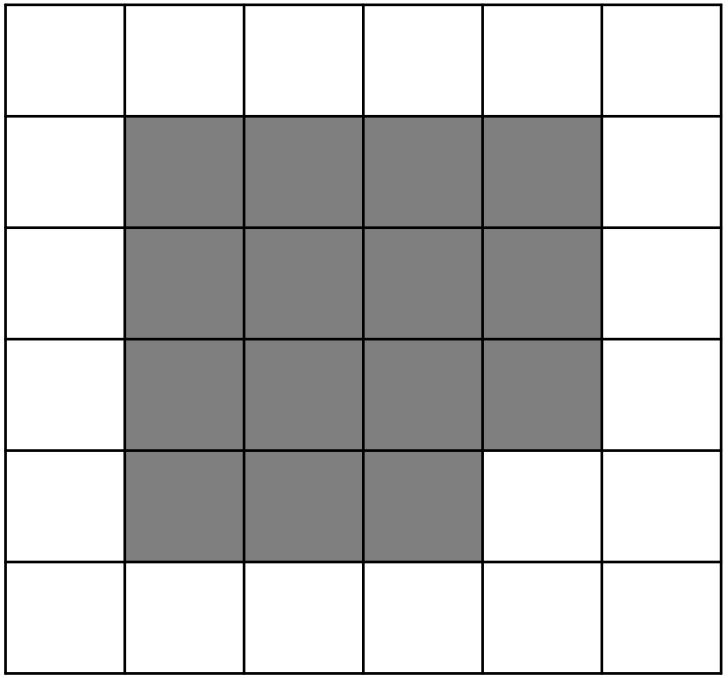

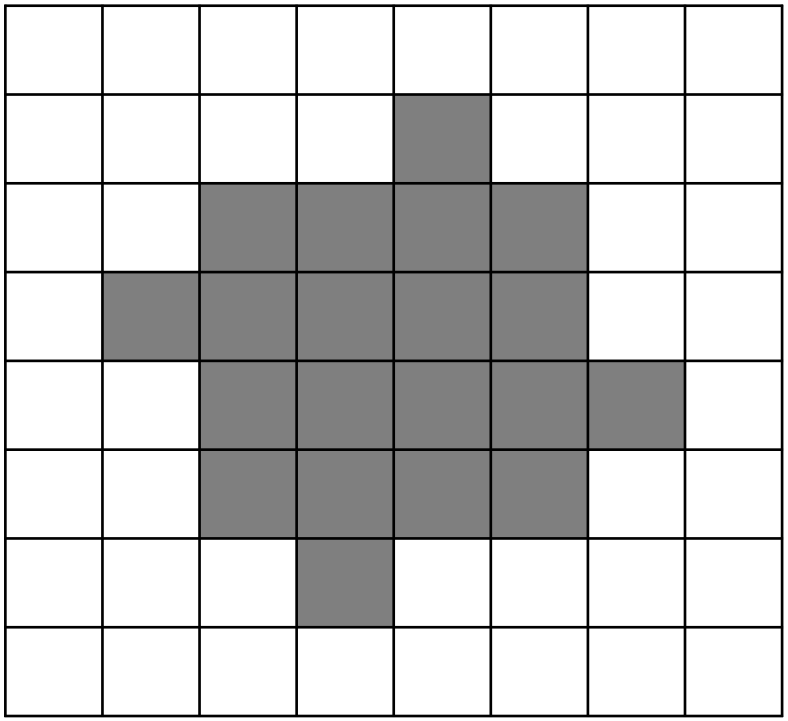

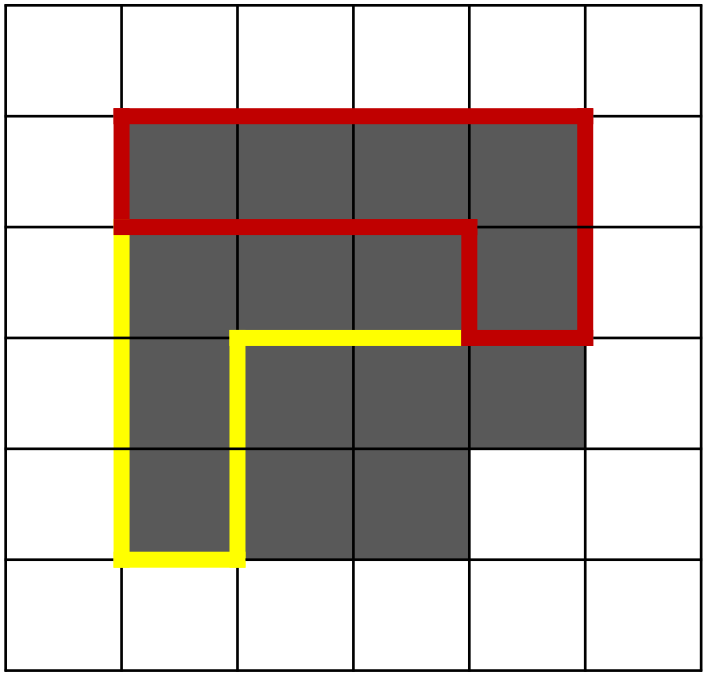

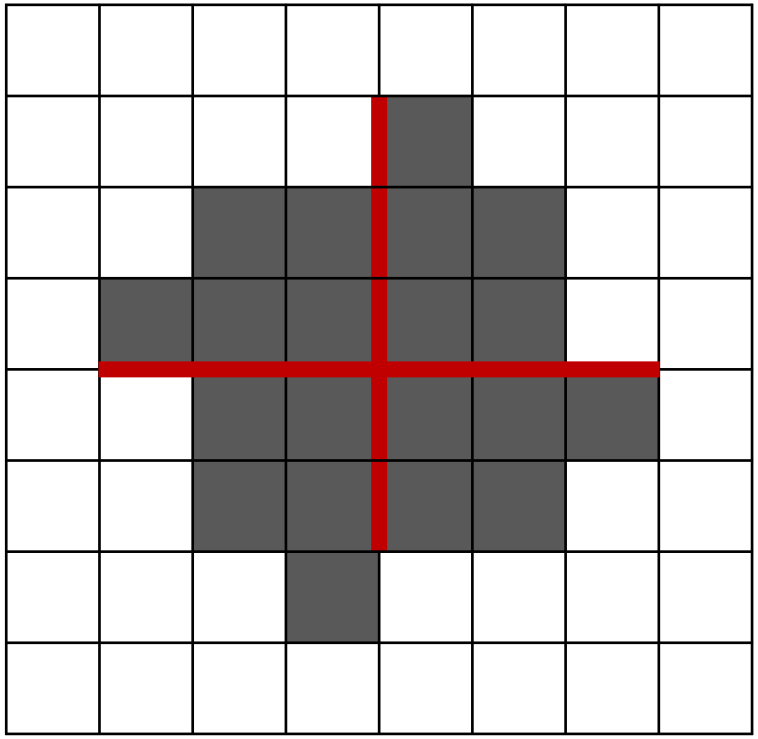

Конкурс «Забег по тропинке»

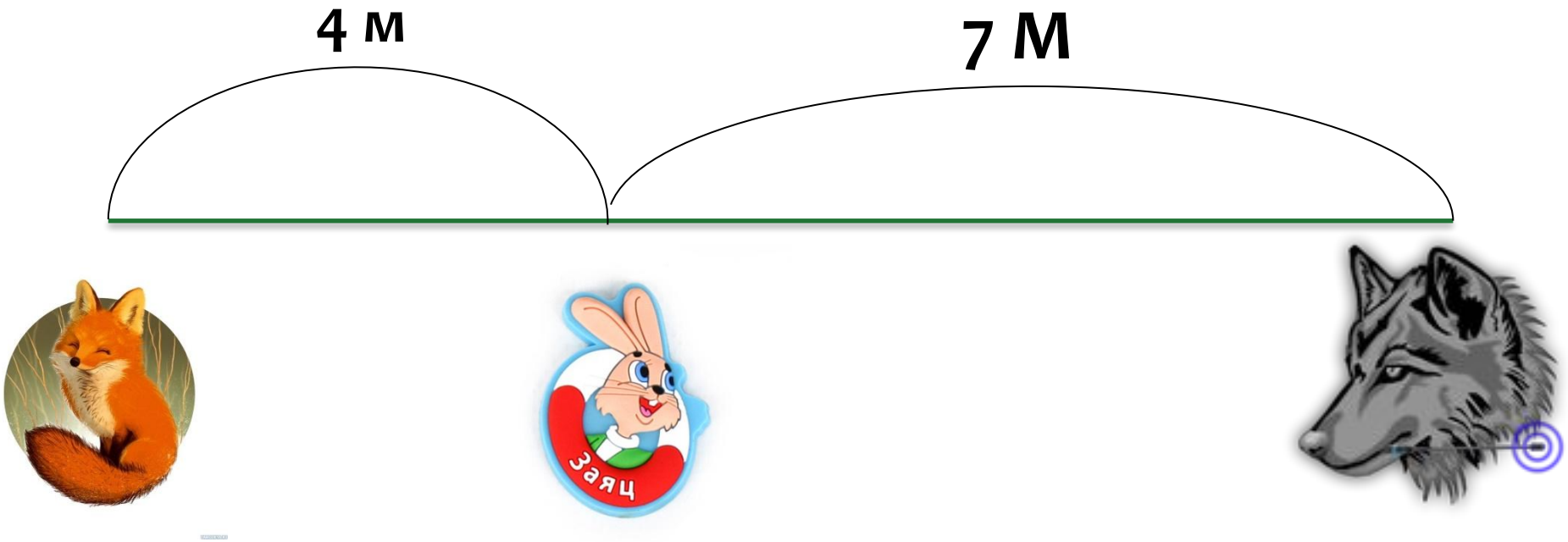

Расстояние между лисой и волком будет ☐ м.

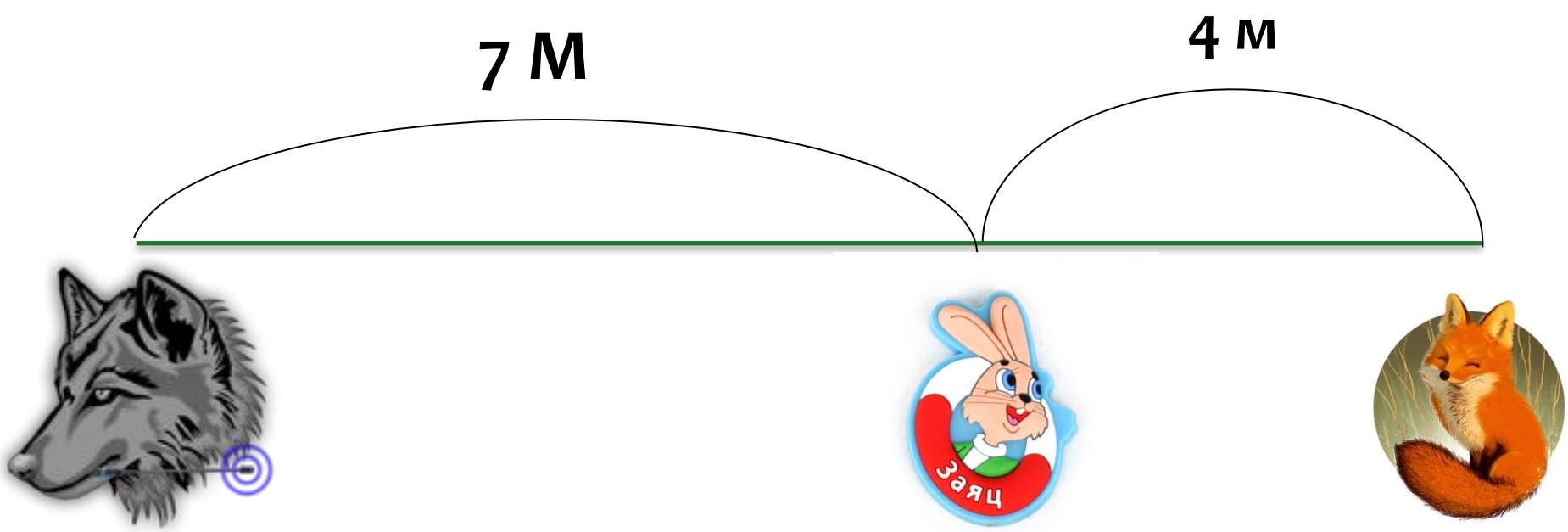

Расстояние между лисой и волком будет ☐ м.

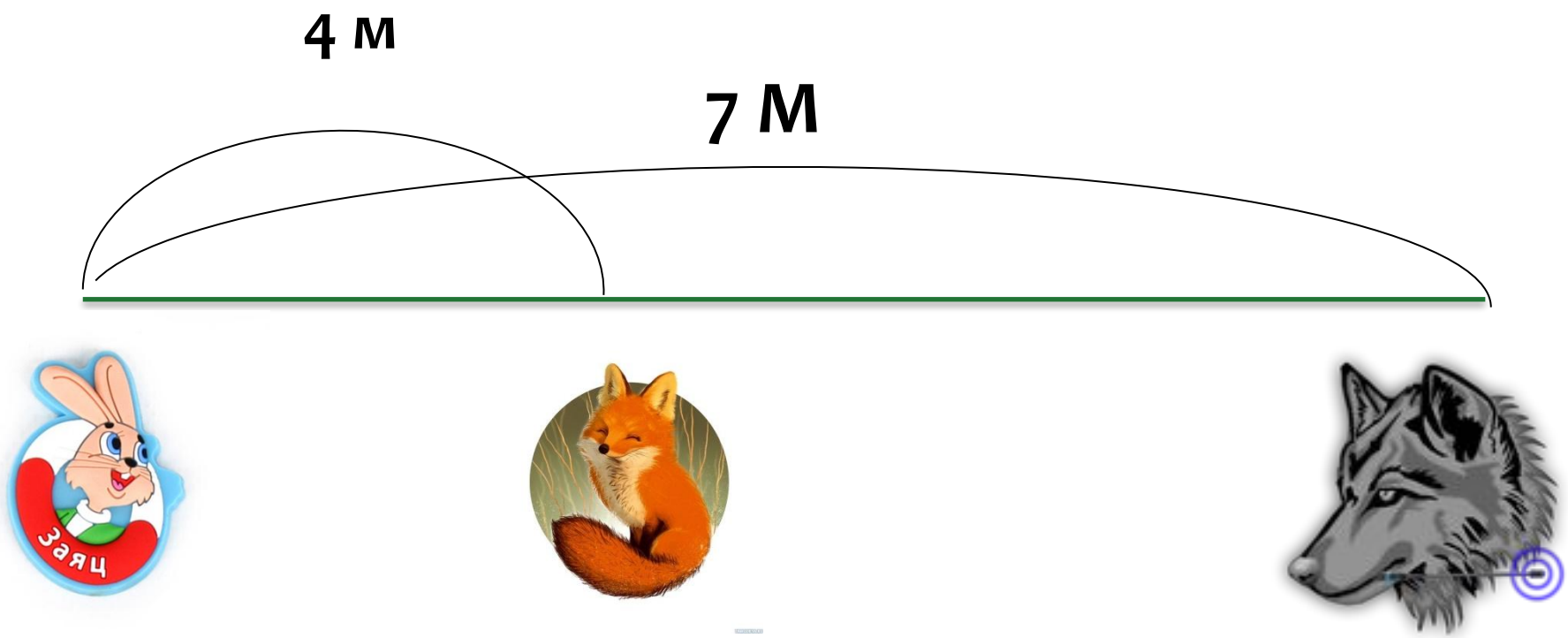

Расстояние между лисой и волком 3 м.

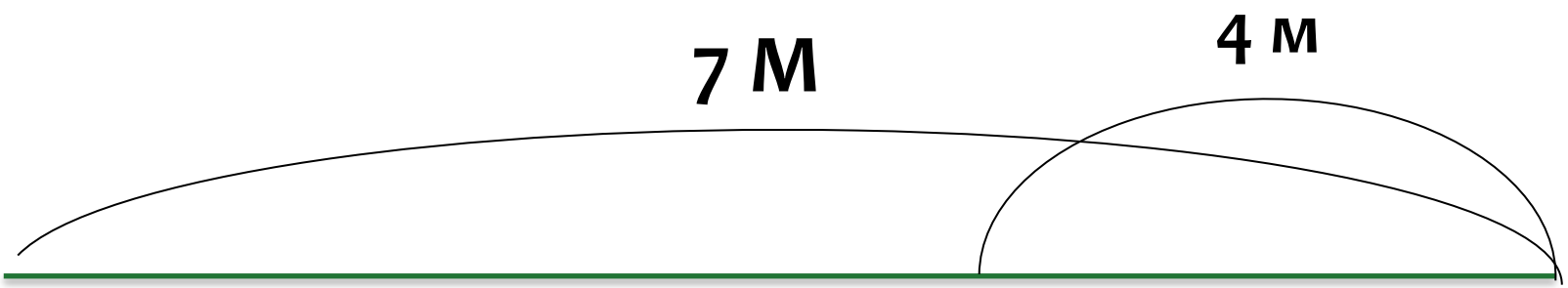

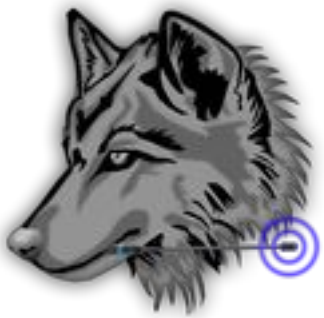

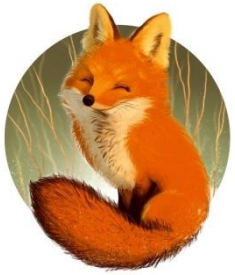

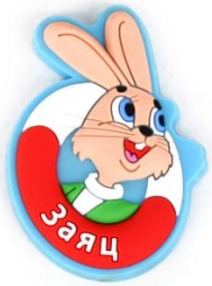

Расстояние между лисой и волком 3 метра

Конкурс капитанов

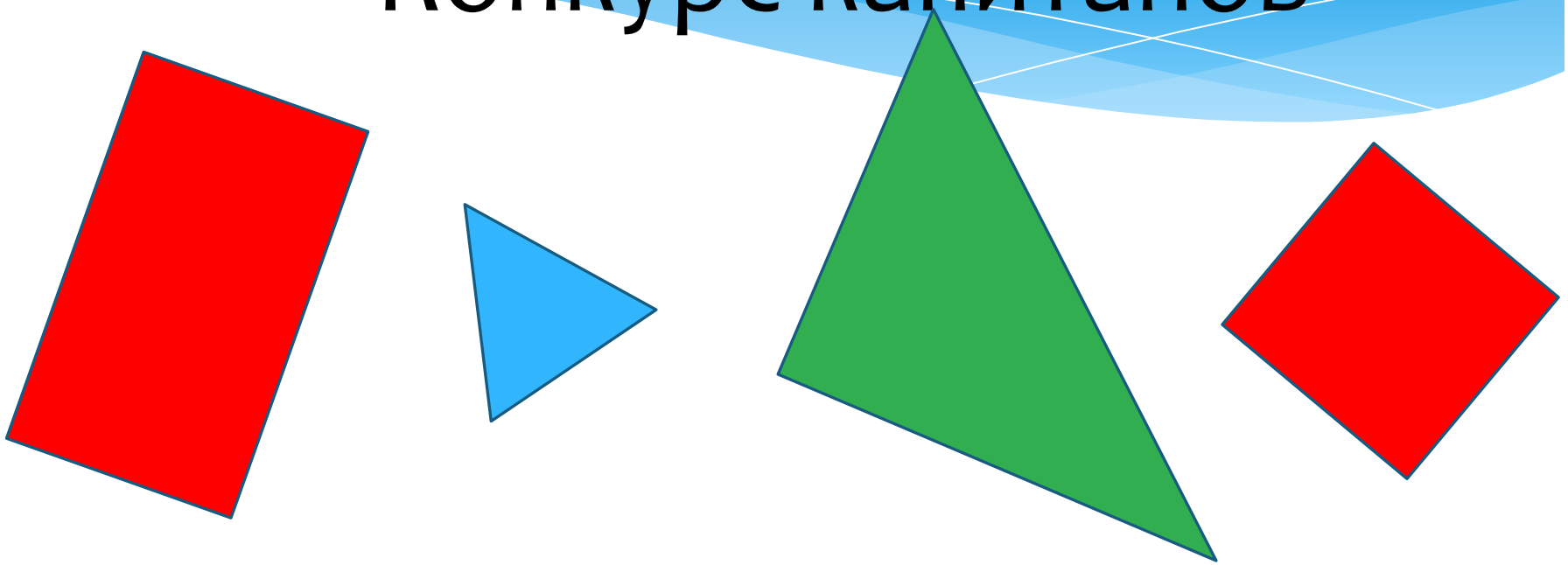

1. **Если фигура зеленого цвета, то это треугольник**.

2. **Все фигуры красного цвета – прямоугольники.**

3. **Все фигуры не красного цвета – треугольники.**

Подведение итогов

ПОЗДРАВЛЯЕМ ПОБЕДИТЕЛЕЙ!!!