Путешествие в математическую страну

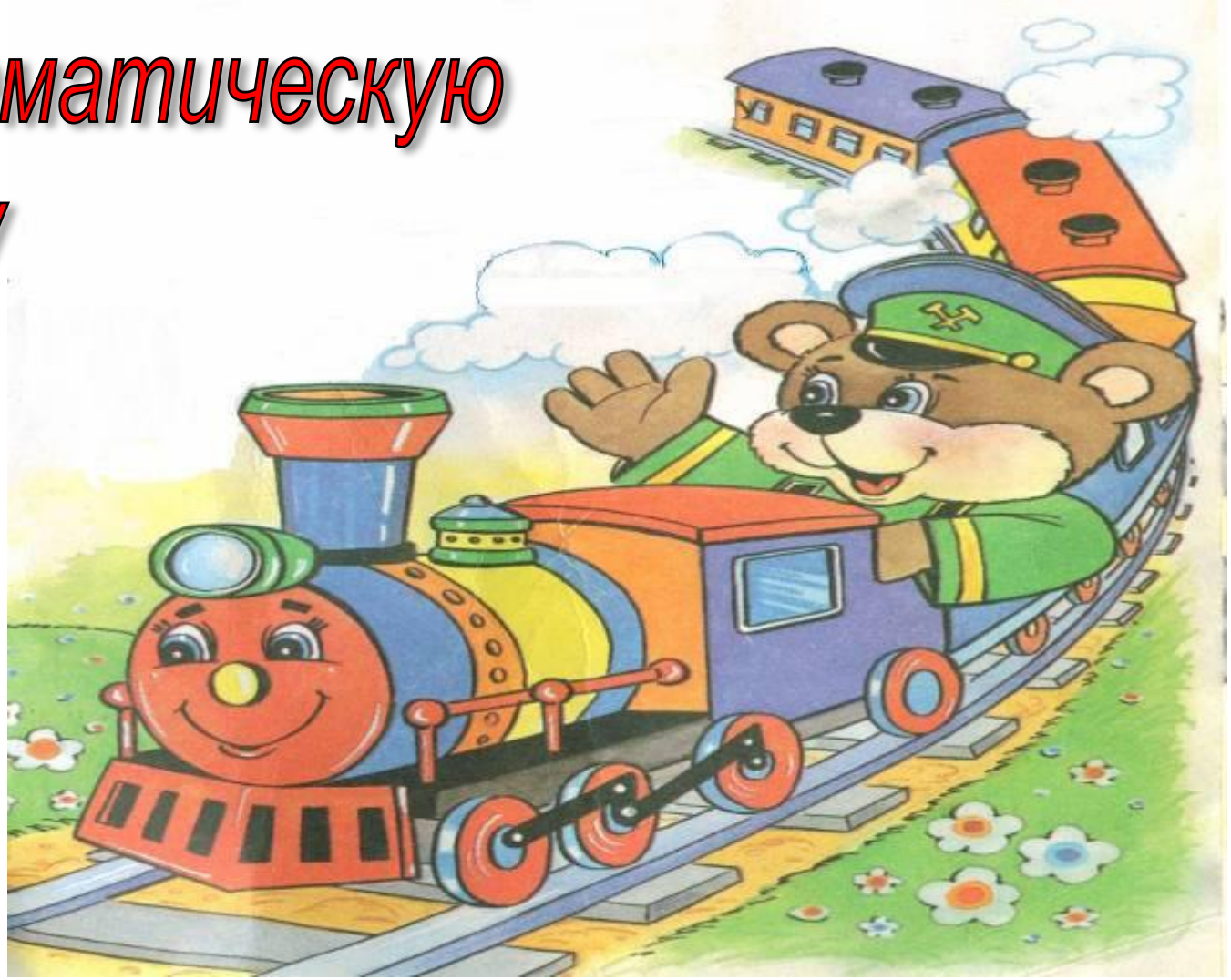

Проверь себя

11, 2, 8, 12, 10,

15, 5, 3, 4, 10

Запиши данные числа в порядке их уменьшения

48

36

57

81

40

100

60

89

64

15

53

97

72

29

78

Проверь себя

100, 97, 89, 81, 78, 72, 64, 60,

57, 53, 48, 40, 36, 29, 15.

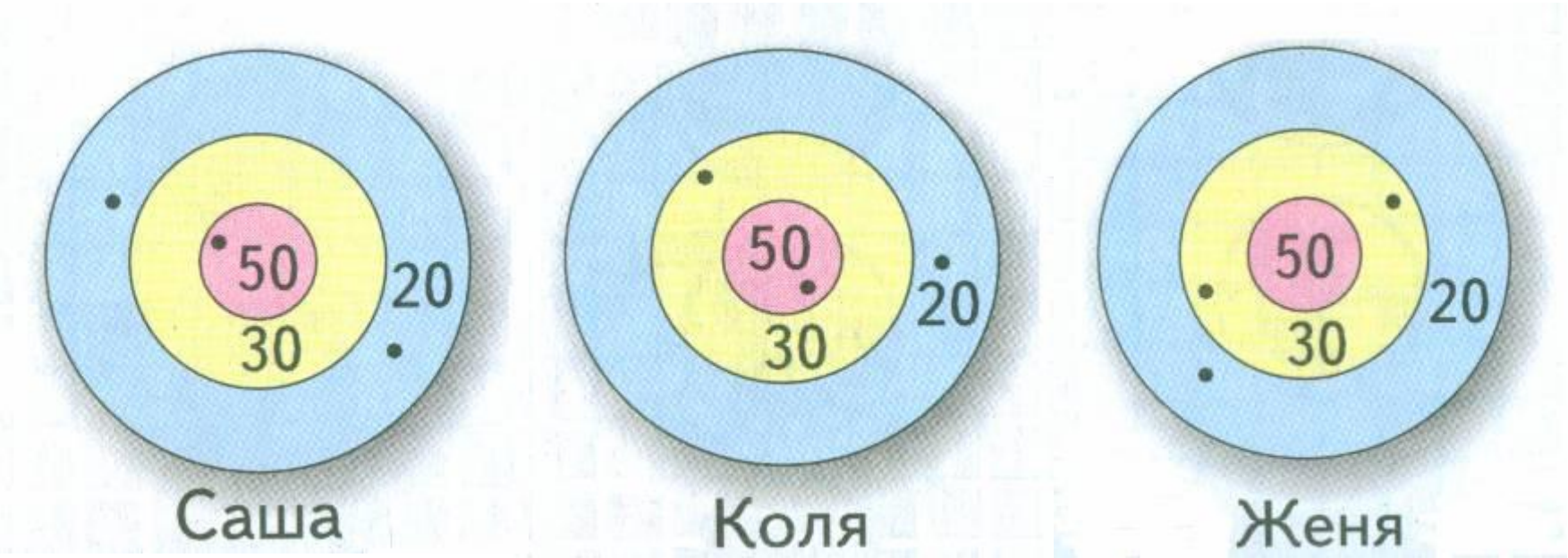

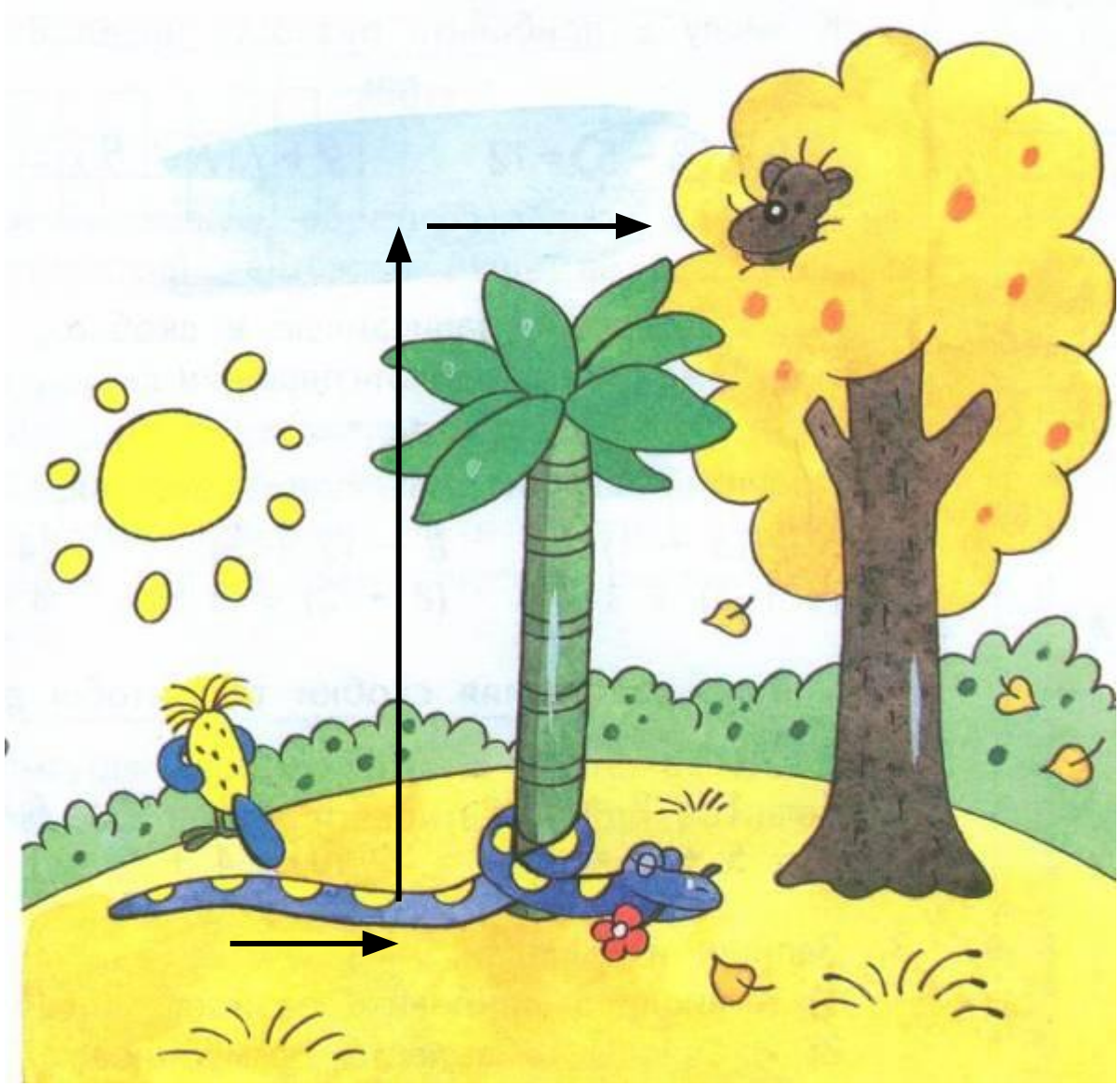

Саша, Коля и Женя участвовали в соревнованиях по стрельбе. Кто из них набрал больше всего очков, и кто занял второе и третье места?

По каким признакам можно разделить эти фигуры на группы?

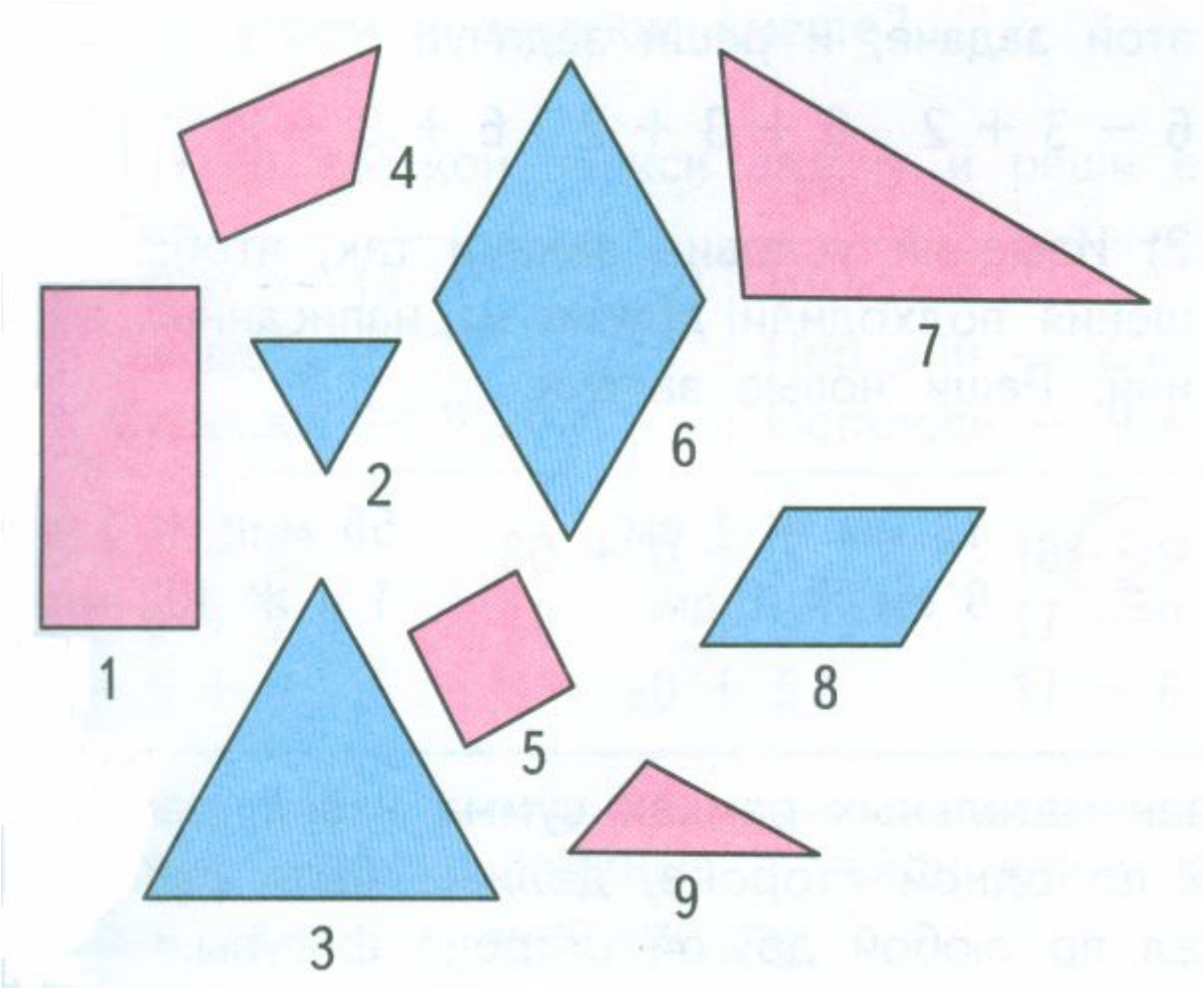

Определи, какая фигура пропущена?

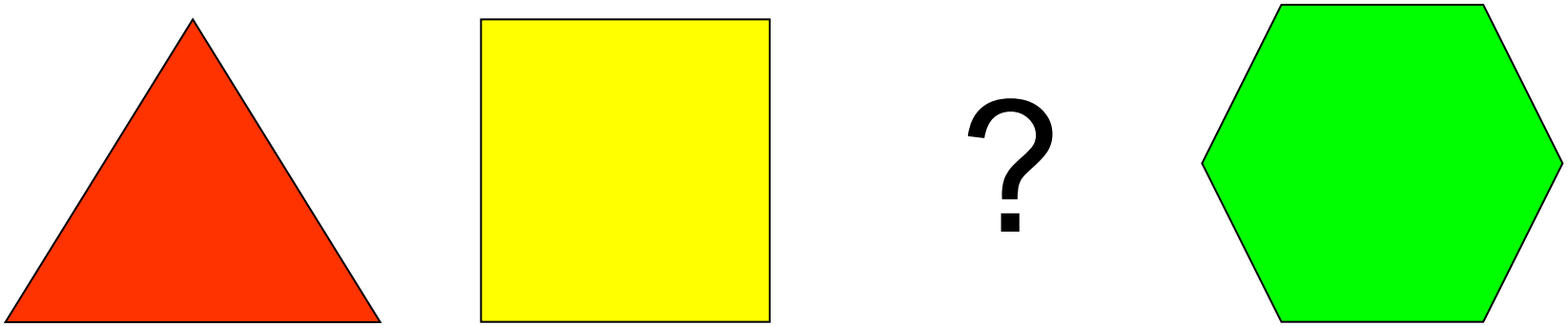

Правильно!

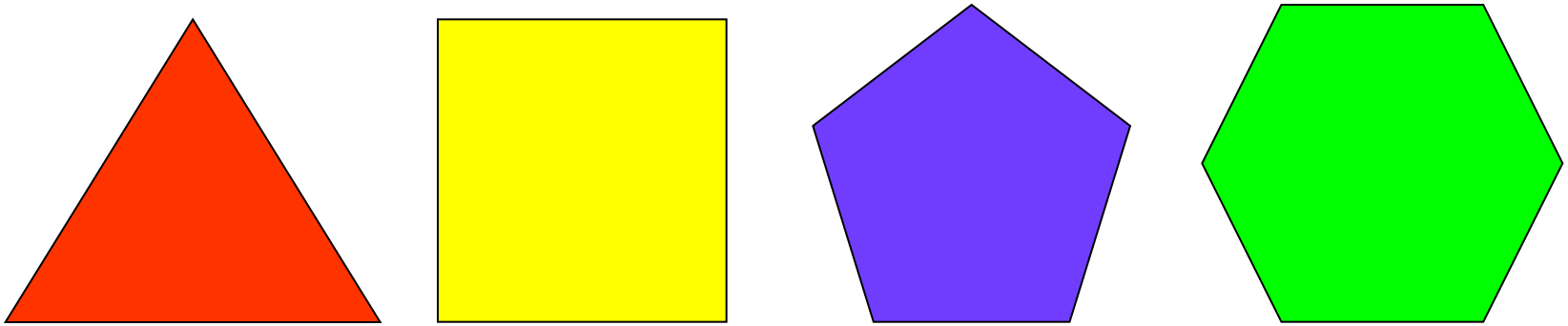

Определи, который час показывают часы?

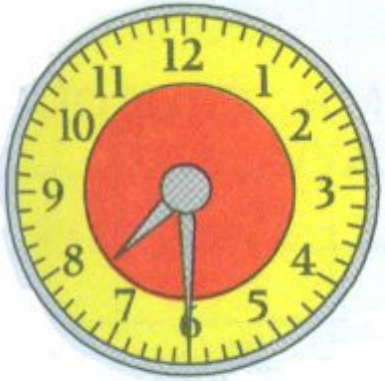

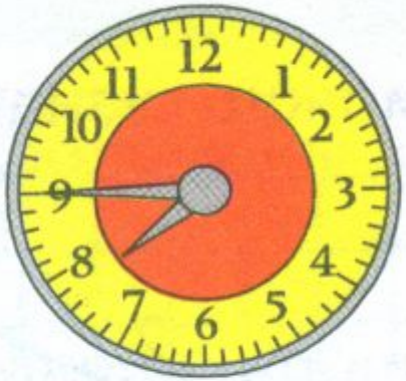

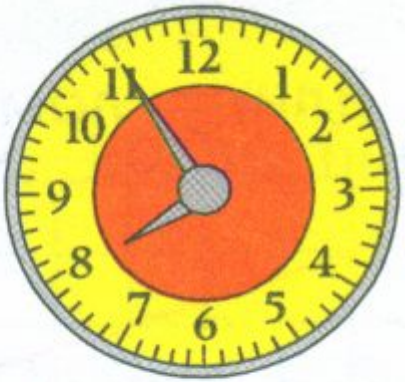

В магазине

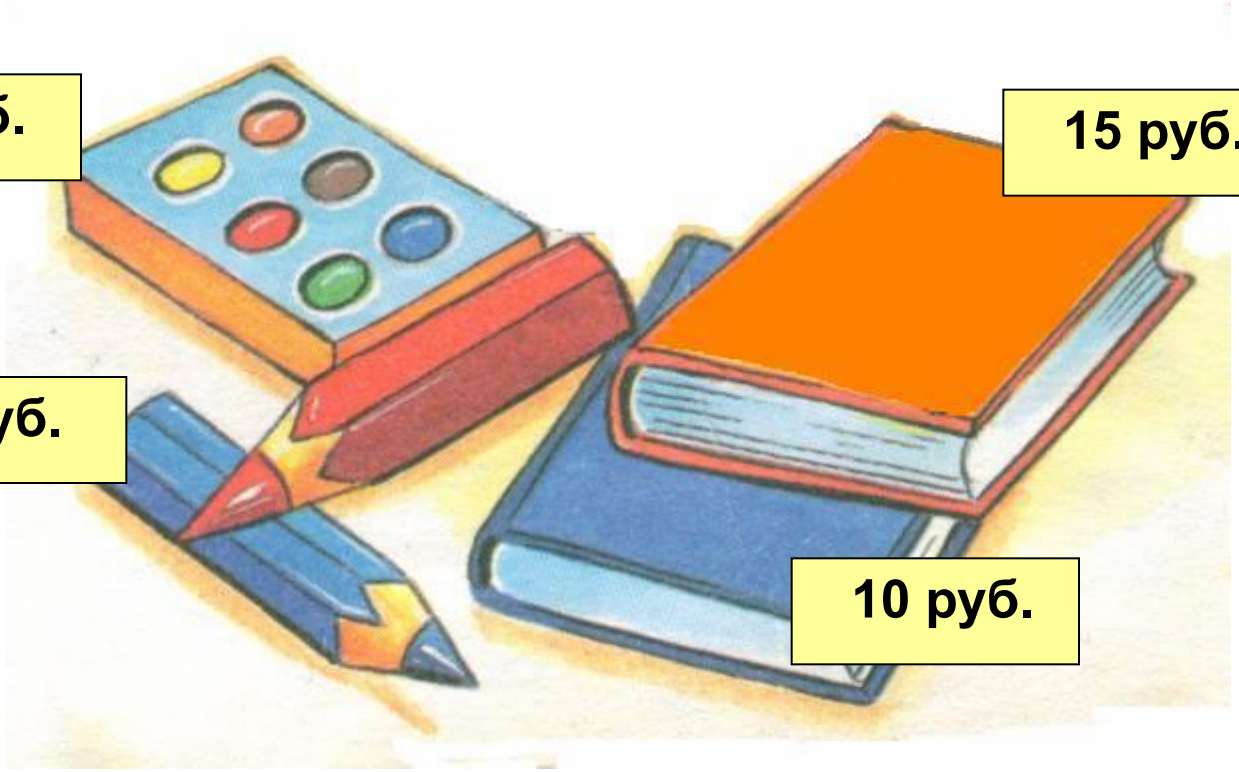

Молодцы!

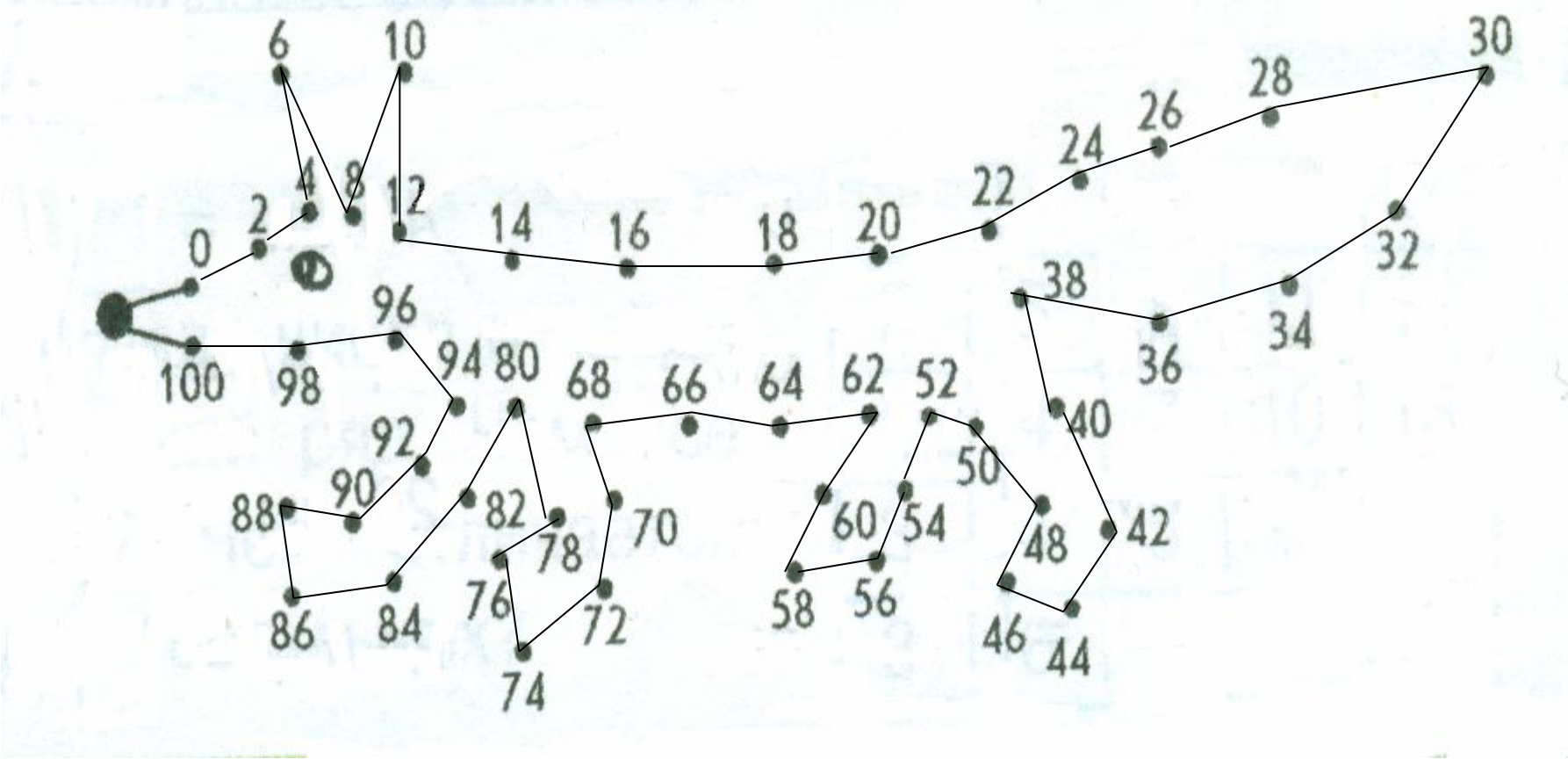
6
10
30
28
26
24
22
4
8
12
2
14
16
18
20
0
32
38
96
34
36
100
98
94
80
68
66
64
62
52
40
92
50
90
88
82
70
60
54
48
42
78
76
58
56
86
84
72
46
44
74