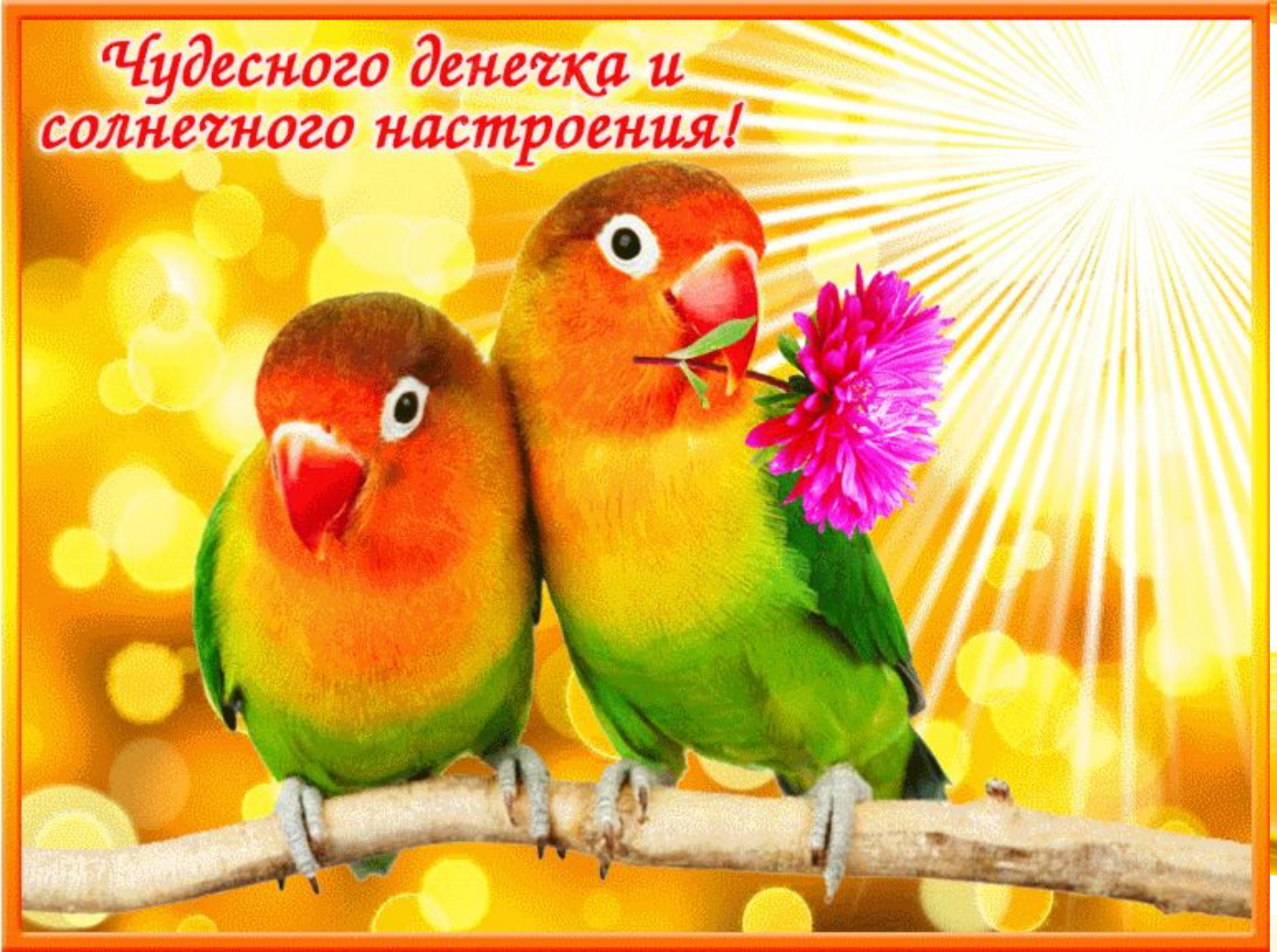
Чудесного денечка и
солнечного настроения!

В цех поступило 50 вёдер и 60 ручек к ним. Сколько готовых вёдер можно из них сделать?

50

Назовите все числа больше 7, но меньше 19

8,9,10,11,12,13,14,15,16,17,18

На сколько самое большое двузначное число меньше самого маленького трехзначного?

На 1

Брату 10 лет, а сестре — 8. На сколько лет сестра младше брата?

На 2 года

Маша за день собрала 4 кг ягод, а мама – на 8 кг больше. Сколько кг ягод они собрали?

16

В секции по легкой атлетике занимается 12 ребят, из них 5 – девочки. Сколько мальчиков занимается в секции?

7 мальчиков

Закончи предложение: «На уроке мне ...»

Было трудно ...

Было интересно ...

Было не понятно ...

Было легко ...

Какое у вас настроение ...