Урок математики

<u>Тема:</u>

«*Умножение многозначного числа на двузначное в столбик*».

Автор: Лутынская Инна Юрьевна

МАТЕМАТИКА

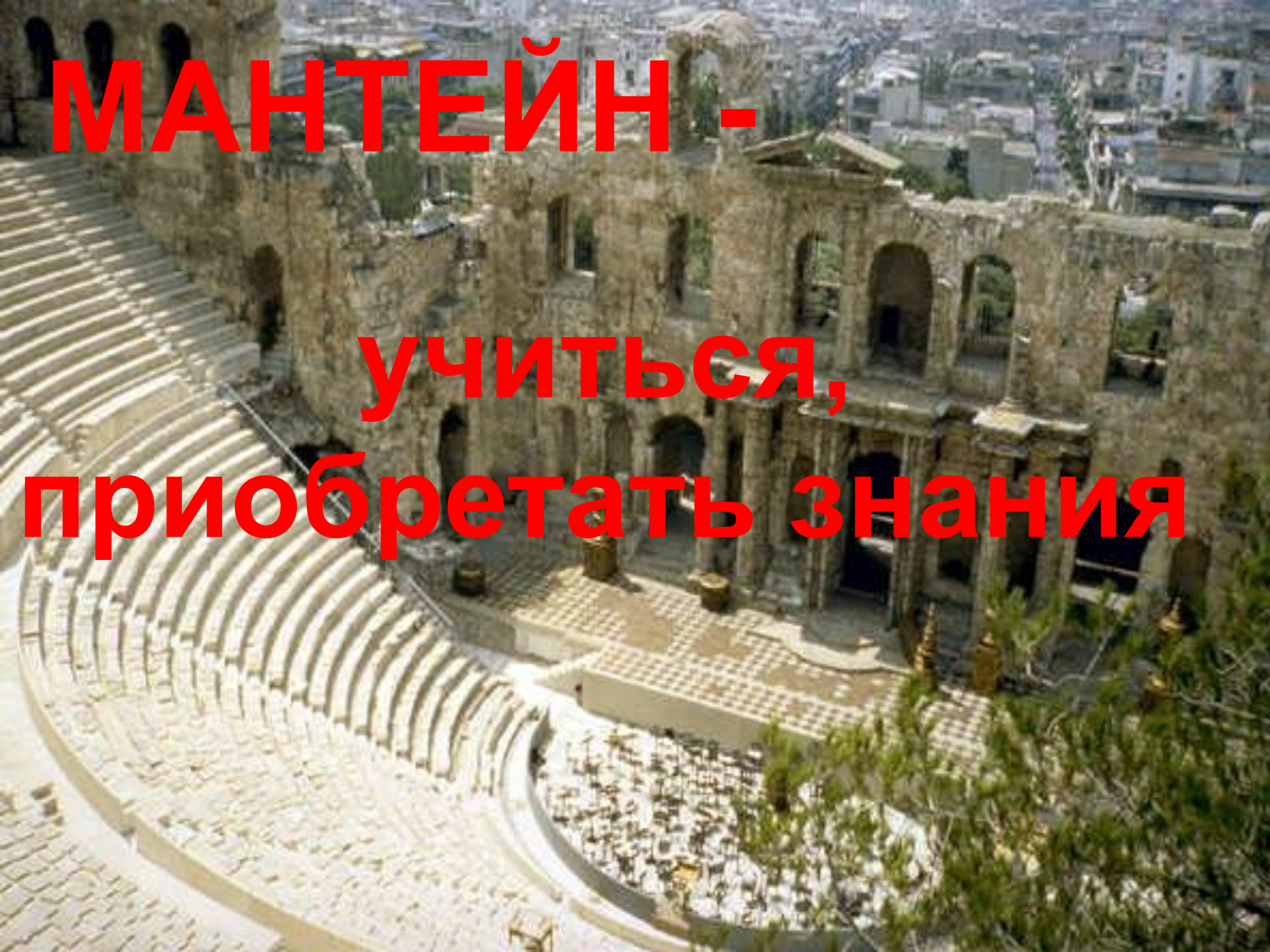

МАНТЕЙН -

учиться, приобретать знания

Лист самооценки:

№	Вид задания	Выполнение задания
1	Названия геометрических фигур.	
2	Задание на внимание. «Что изменилось»	
3	Решение математических выражений. Числовой кроссворд.	
4	Знание алгоритма умножения.	
5	Решение выражений с применением алгоритма.	
6	Самостоятельная работа. Математическое лото.	
7	Решение задачи.	
8	Решение уравнений.	

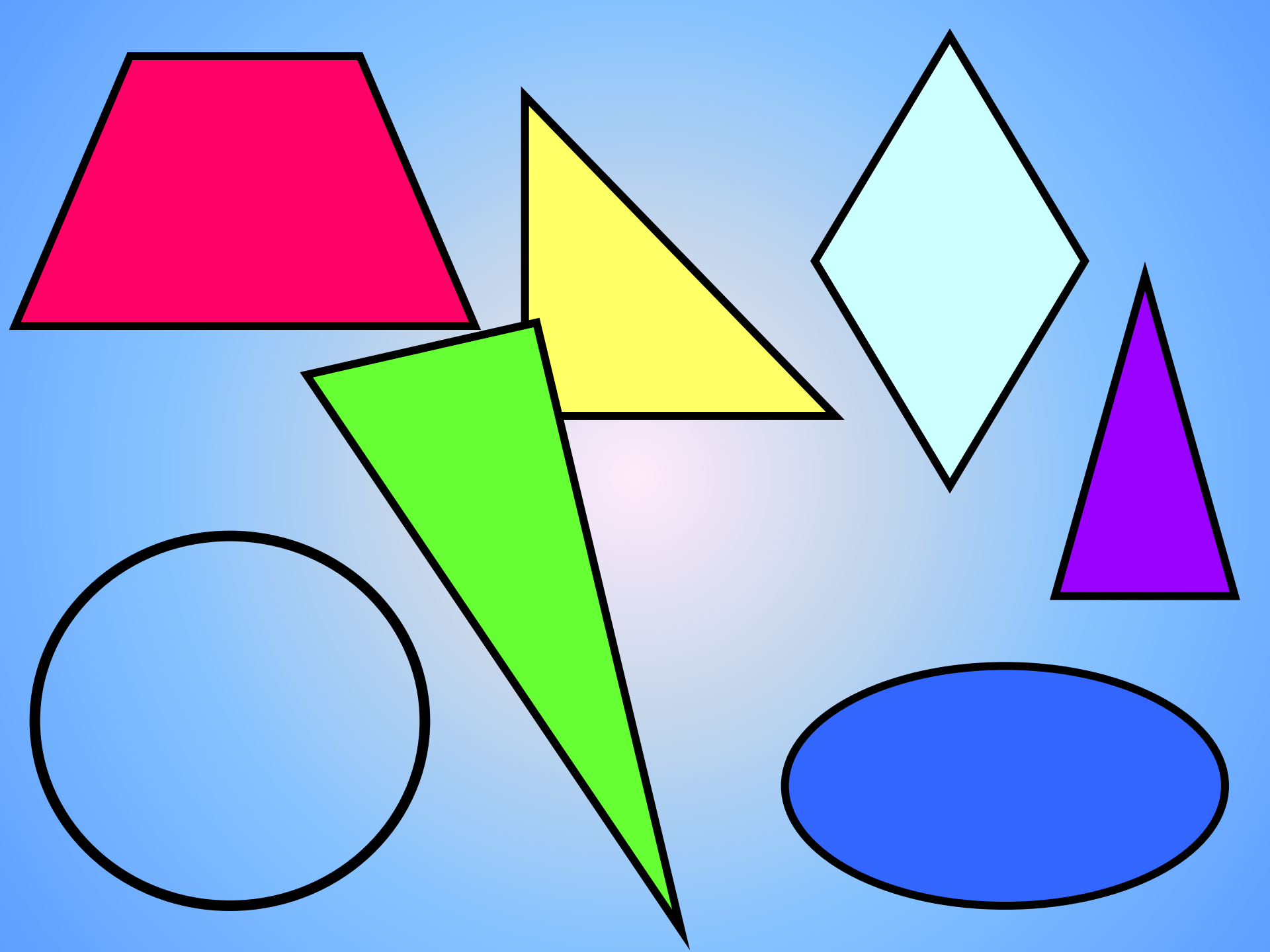

ОЦЕНИТЕ СЕБЯ!

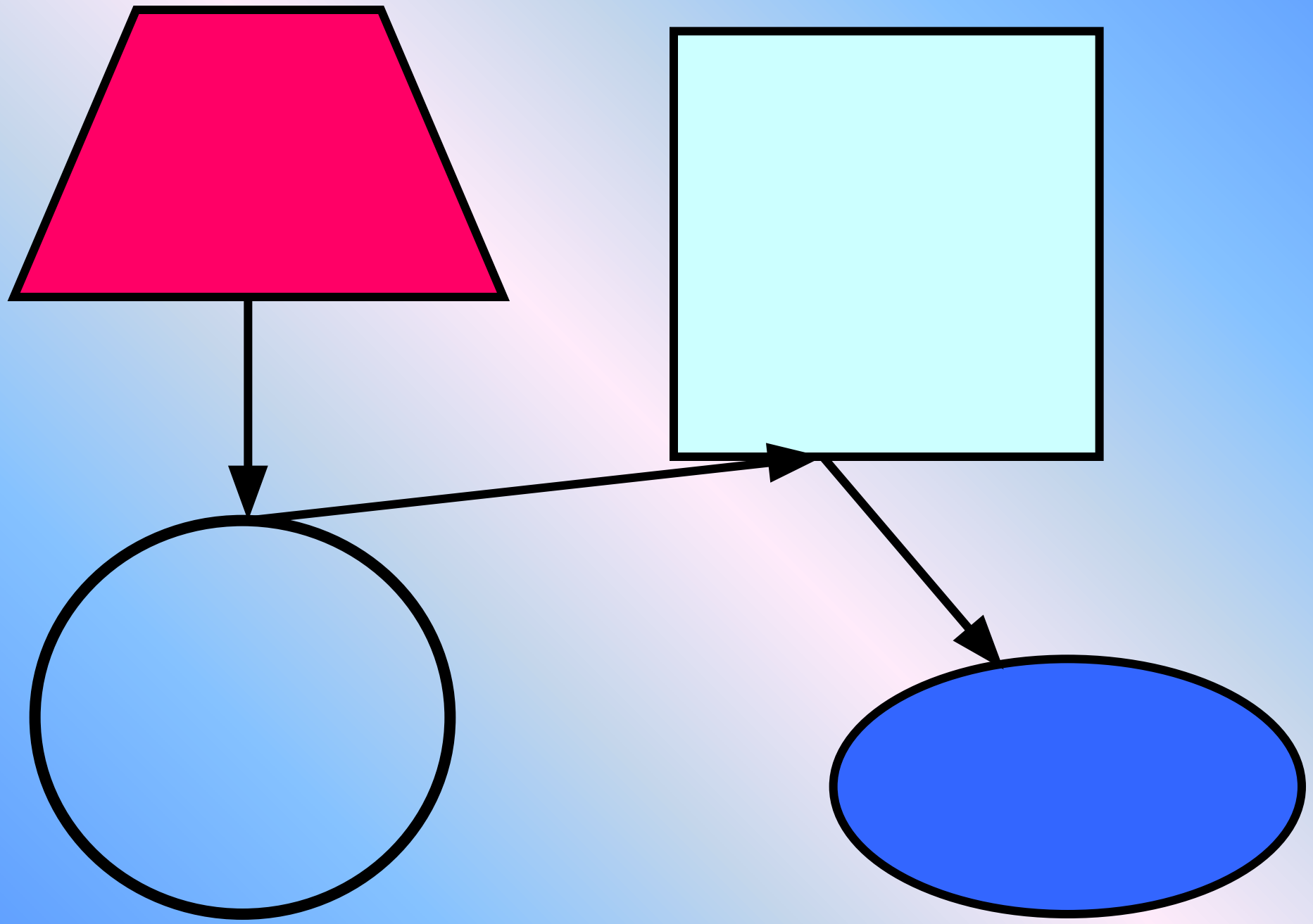

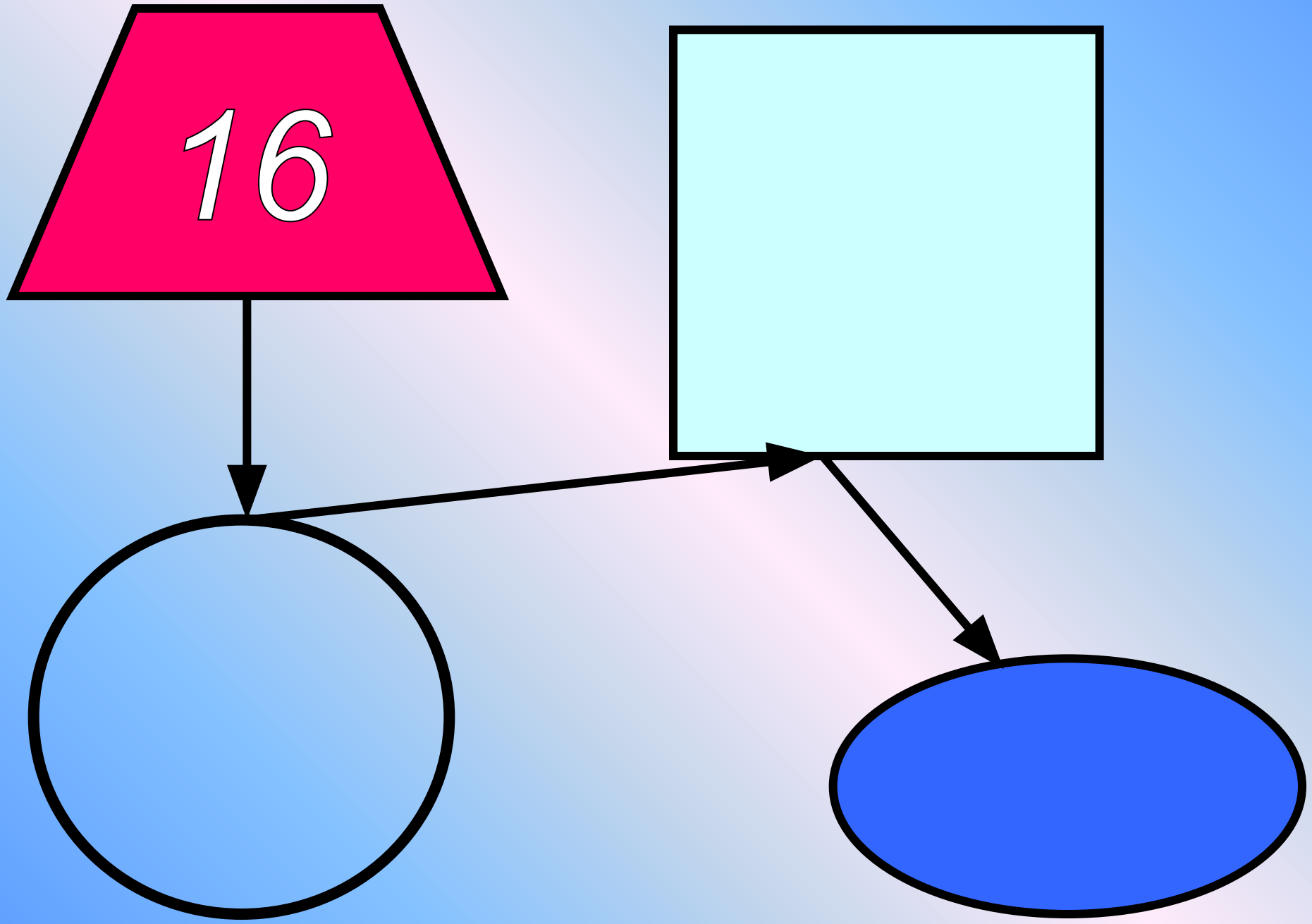
16

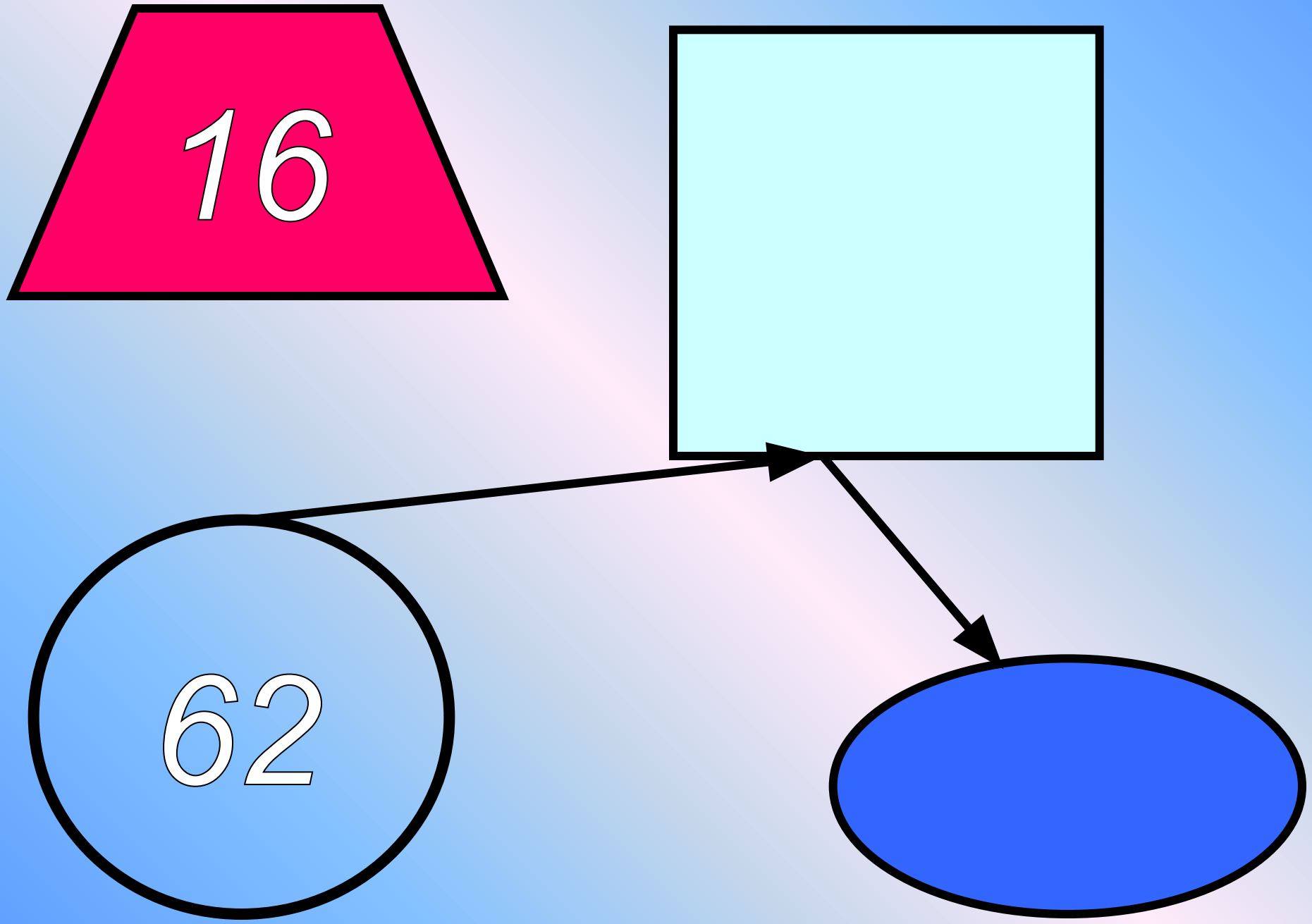
16
62

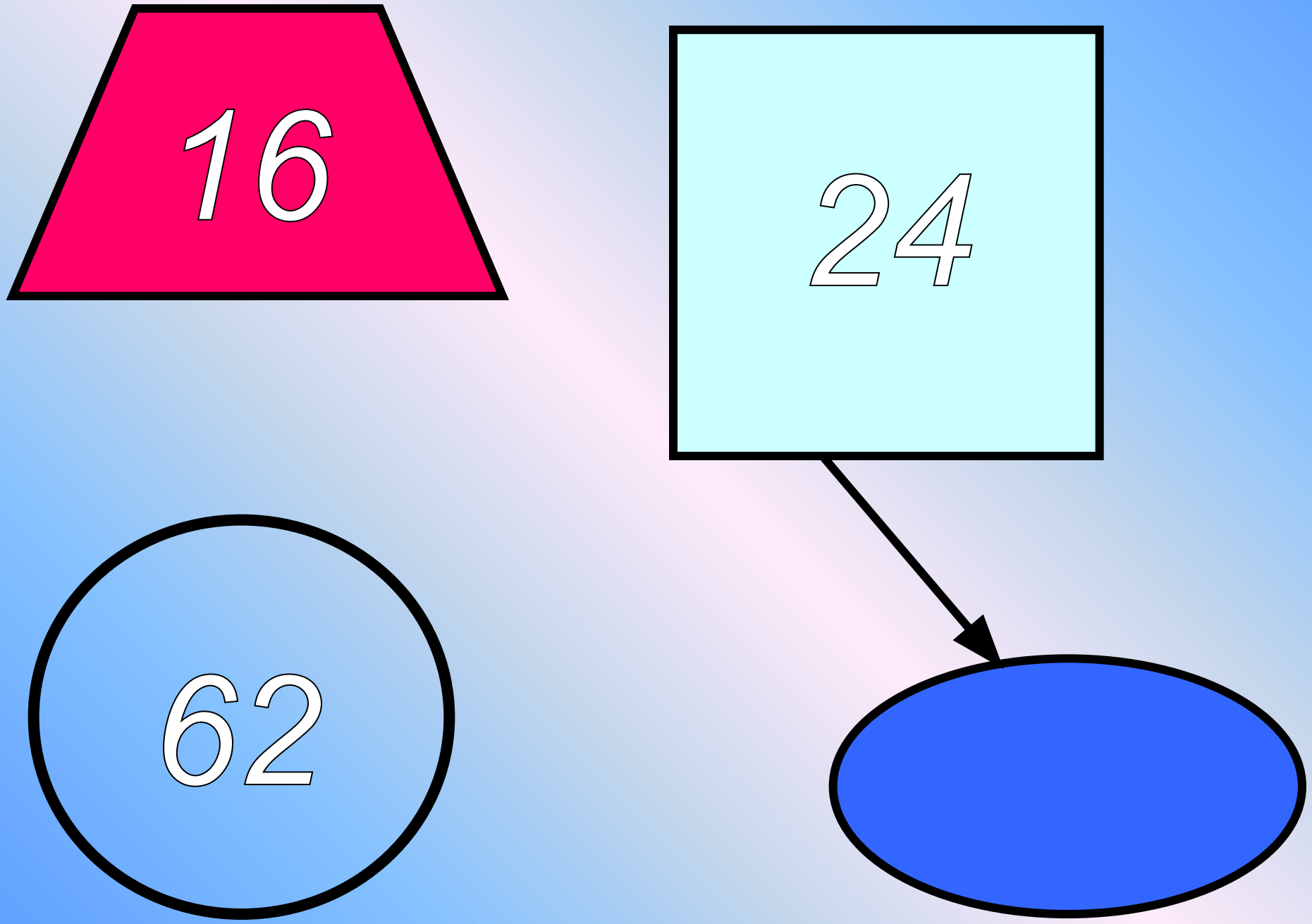
16
24
62

ОЦЕНИТЕ СЕБЯ!

16

24

62

47

48:3·1

310·2
:10

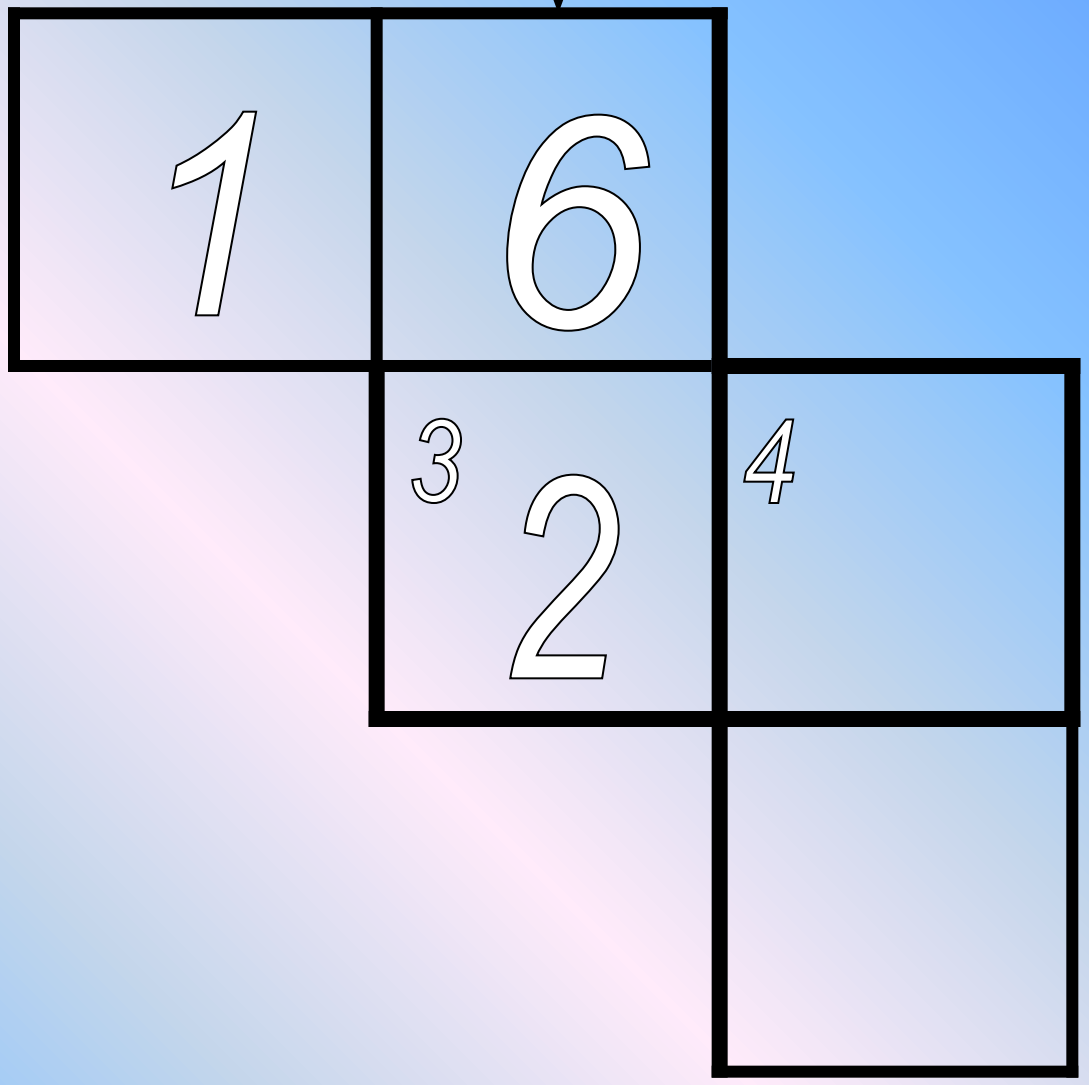

16·3:2

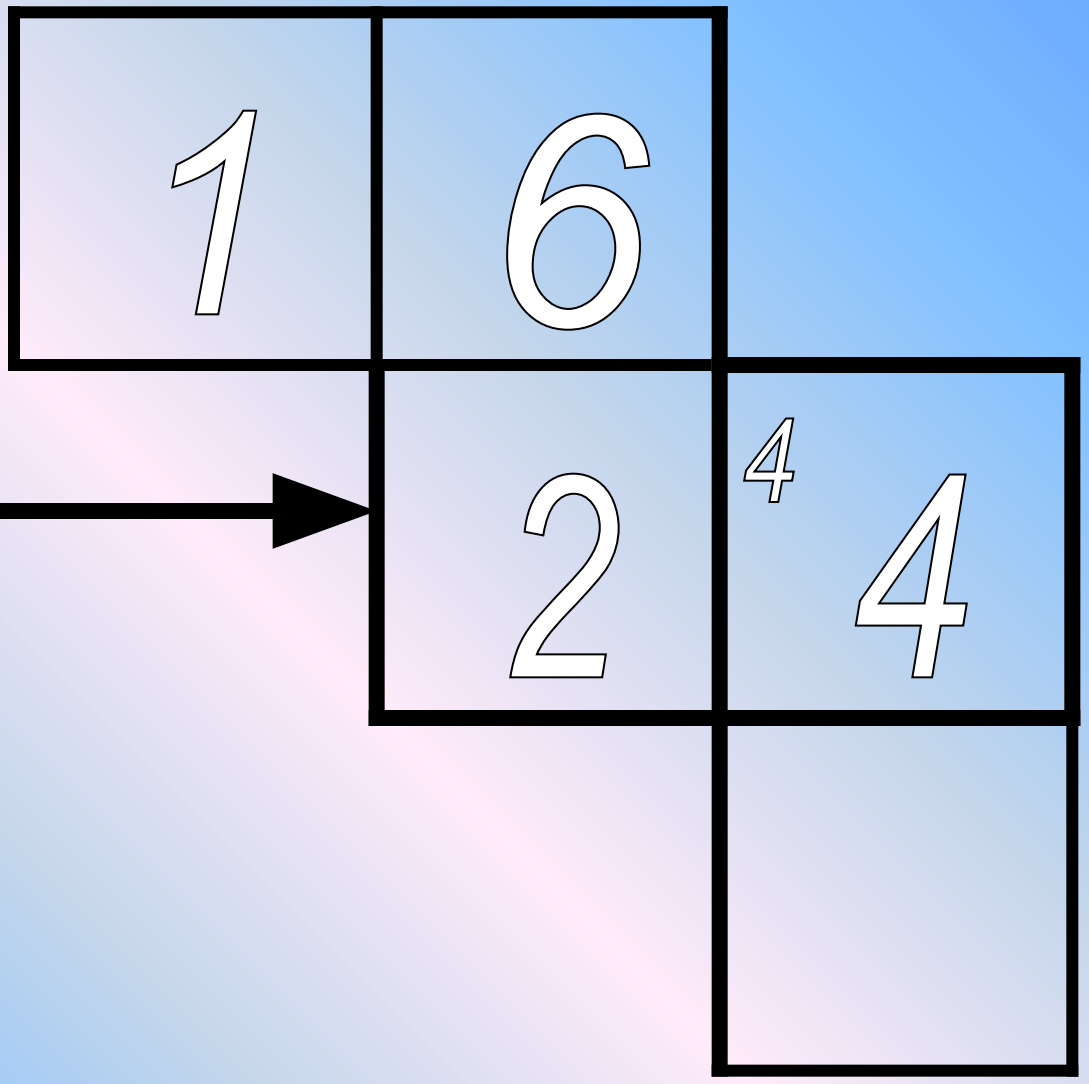

25·4-53

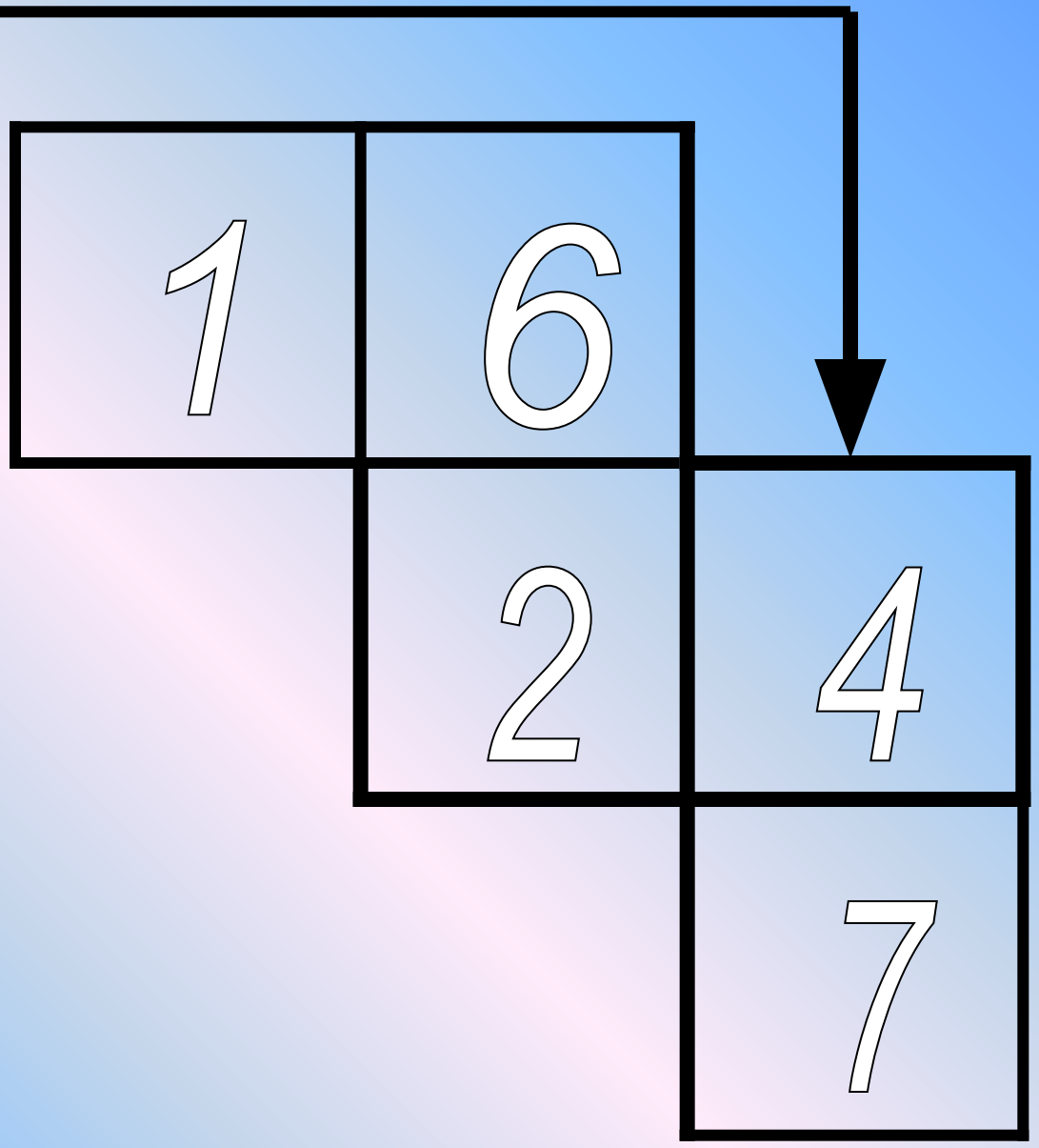

ОЦЕНИТЕ СЕБЯ!

16

24

62

47

$$16 \cdot 24 = 320 + 64 = 384$$

$$20 + 4$$

$$24 \cdot 16 = 384$$

16

24

62

47

$62 \cdot 47$

$47 \cdot 62$

?

ТЕМА УРОКА:

«Умножение многозначного числа на двузначное в столбик»

- ***Умножу первый множитель на число единиц.***
- ***Получу первое неполное произведение.***
- ***Умножу первый множитель на число десятков.***
- ***Получу второе неполное произведение.***
- ***Сложу неполные произведения.***
- ***Читаю ответ.***

		1			
		6	2		
	×	4	7		
	4	3	4		
2	4	8			
2	9	1	4		

ЗАПОМНИ АЛГОРИТМ!

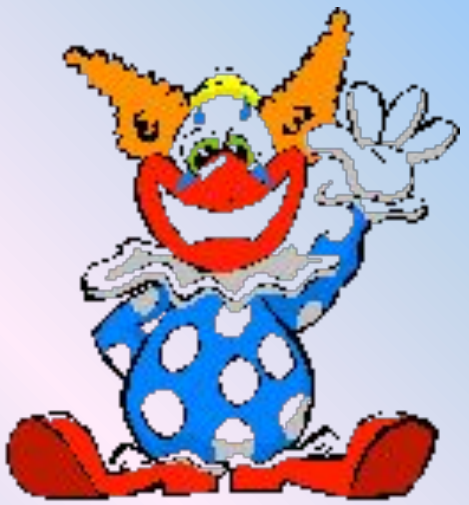

С. 69, №122

ОЦЕНИТЕ СЕБЯ!

С. 69, № 122

ОЦЕНИТЕ СЕБЯ!

816·45 86·54 7036·25 978·97

1 2 3 4

ОЦЕНИТЕ СЕБЯ!

94663	4664	86720	175600

ФИЗМИНУТКА

1) -

2) +

3) ·

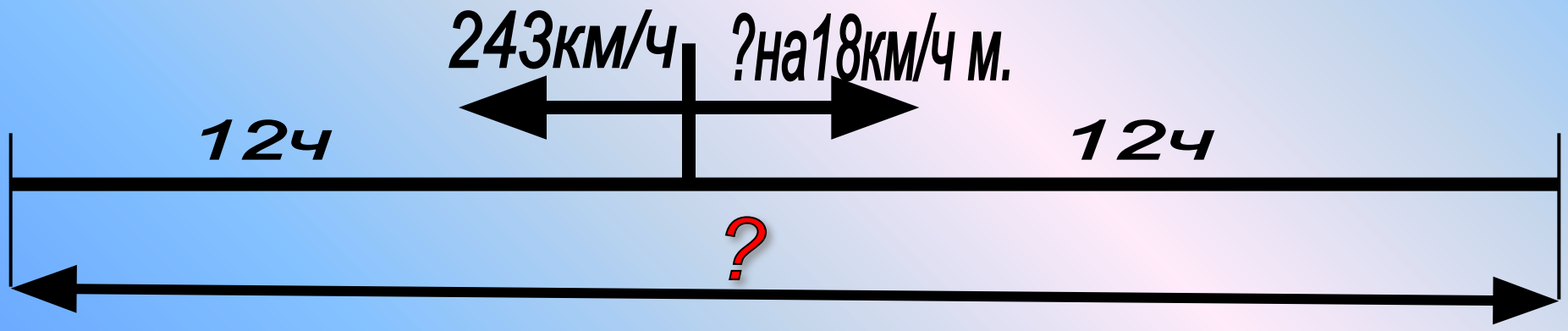

ОЦЕНИТЕ СЕБЯ!

a:2=40·3

к·110=110

21:c=42:6

480:d=480

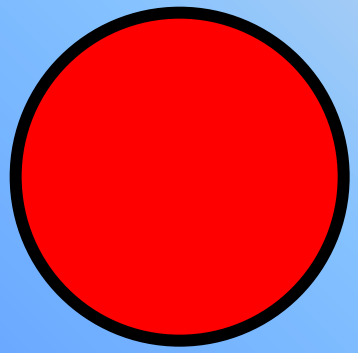

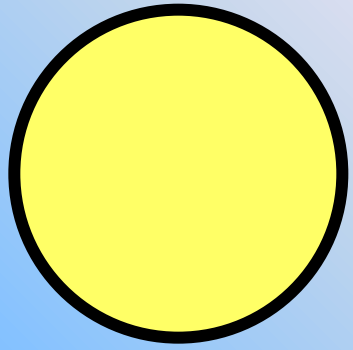

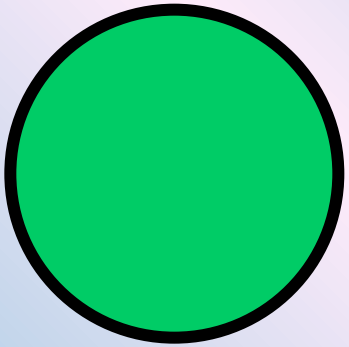

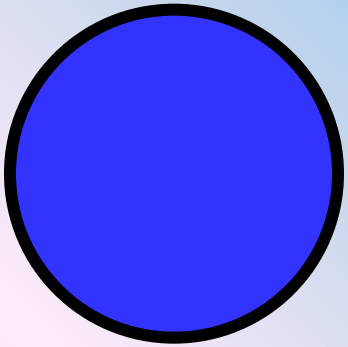

ОЦЕНИТЕ СЕБЯ!

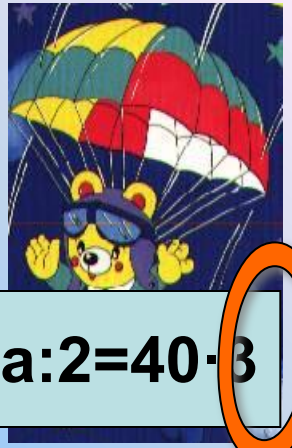

a:2=40·3

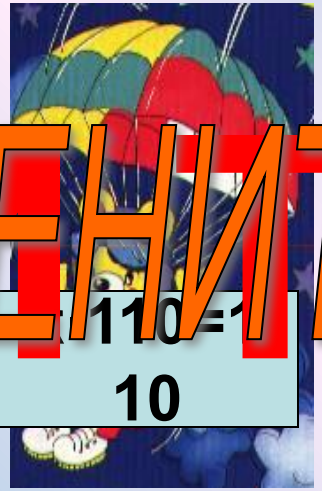

110=1
10

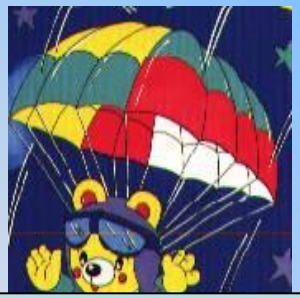

=42:6

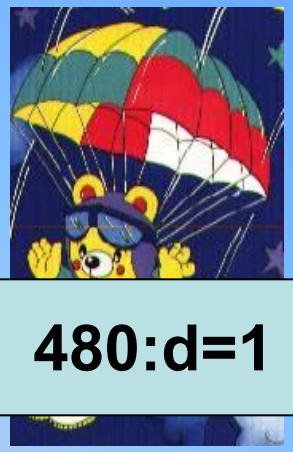

480:d=1

240 Г

3 О

1 И

480 Т

Подведём итог!

- ***Умножу первый множитель на число единиц.***
- ***Получу первое неполное произведение.***
- ***Умножу первый множитель на число десятков.***
- ***Получу второе неполное произведение.***
- ***Сложу неполные произведения.***
- ***Читаю ответ.***

Оцени свою работу на уроке

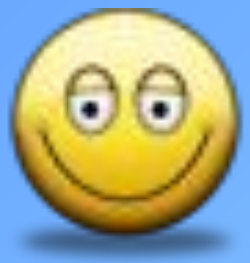

Я доволен собой, у меня все получилось.

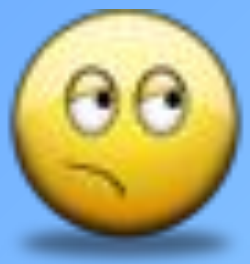

У меня не все получилось, нужно повторить.

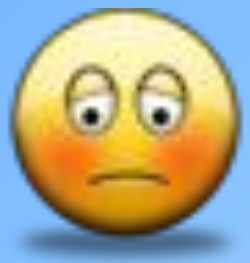

Многое не получилось, нужно повторить.

М о л о д ц ы ,

р е б я т а !