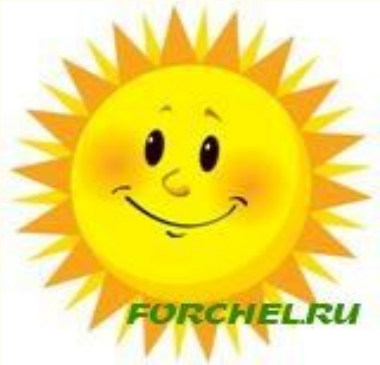
FORCHEL.RU

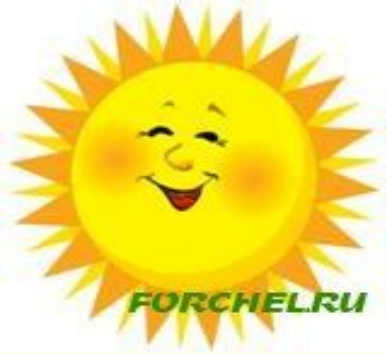
FORCHEL.RU

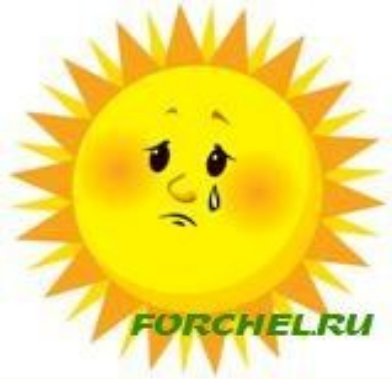
FORCHEL.RU

Какая операция переводит первое число во второе?

$$12 \xrightarrow{+12} 24$$

$$67 \xrightarrow{-13} 54$$

Выполните заданные операции, результаты запишите.

24 +6 30

20 -13 7

35 +6 41

72 -15 57

567

Отгадайте имя гостя нашего урока

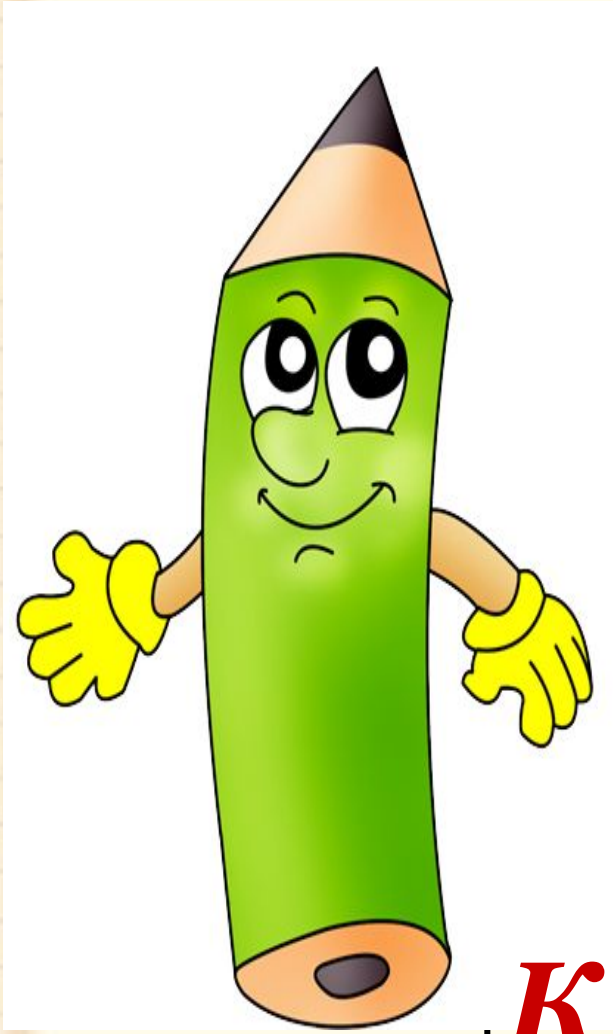

Р	58+32
Н	80-16
Ш	20+19
А	60-12

Д	48-13
И	35+15
К	50+13

48	90	48	64	35	48	39	50	63
К	А	Р	А	Н	Д	А	Ш	И	К

Разбей фигуры на группы

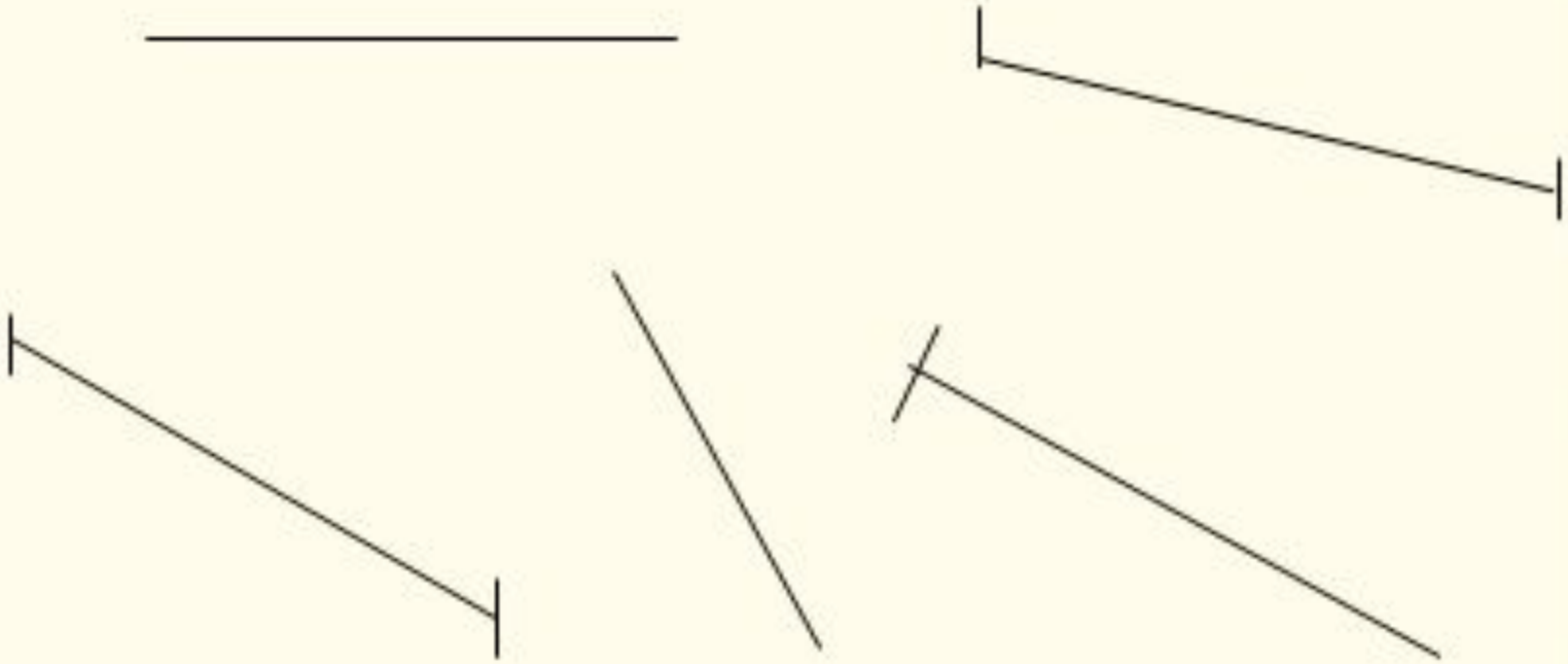

Тема урока

ОТРЕЗОК.

ПРЯМАЯ.

ЛУЧ.

Задание № 6, с. 8

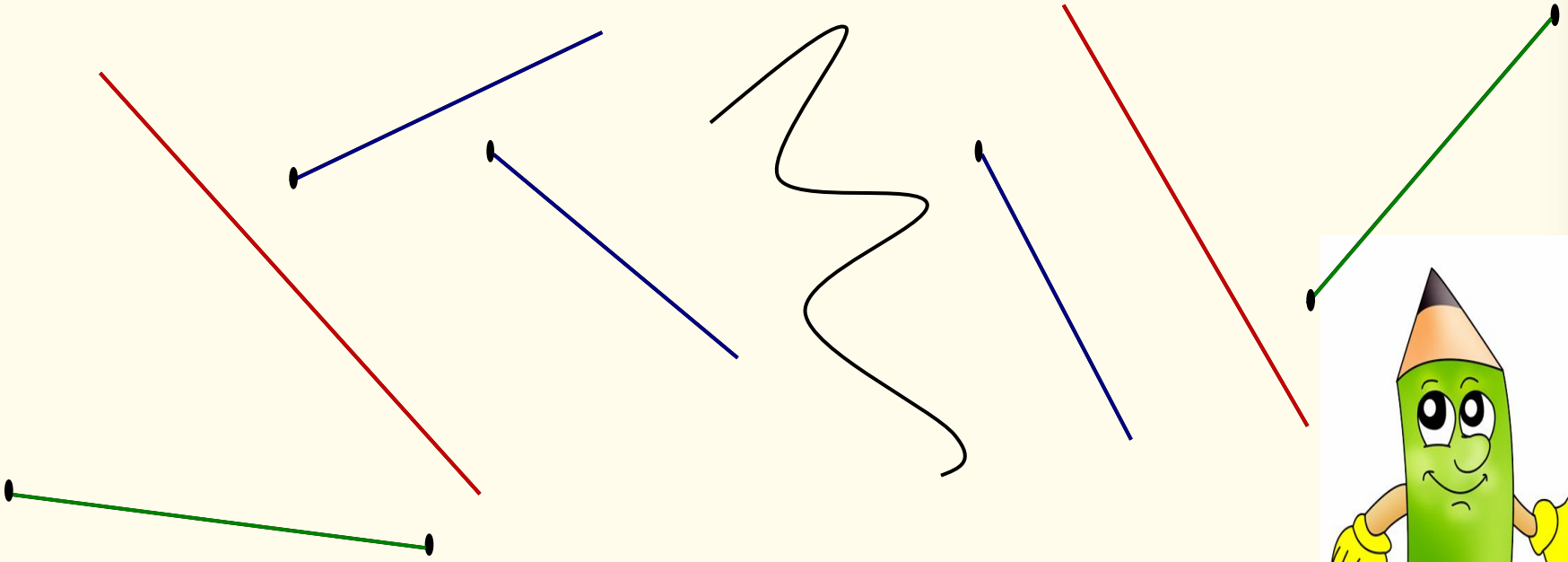

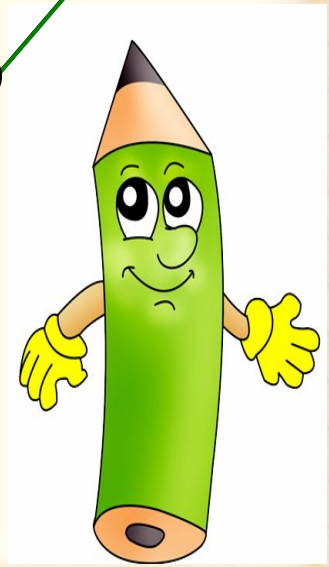

- *прямые*
- *отрезки*
- *лучи*

Задание № 2, с. 7

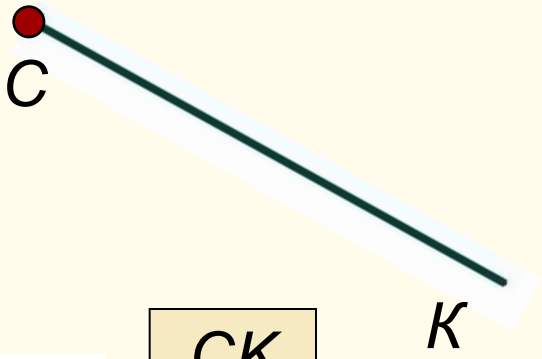

CK

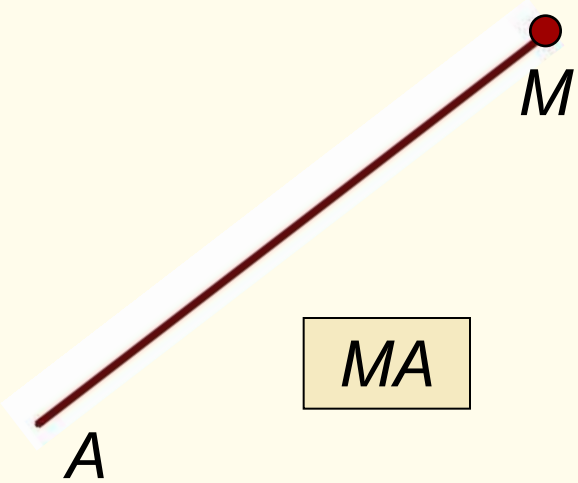

MA

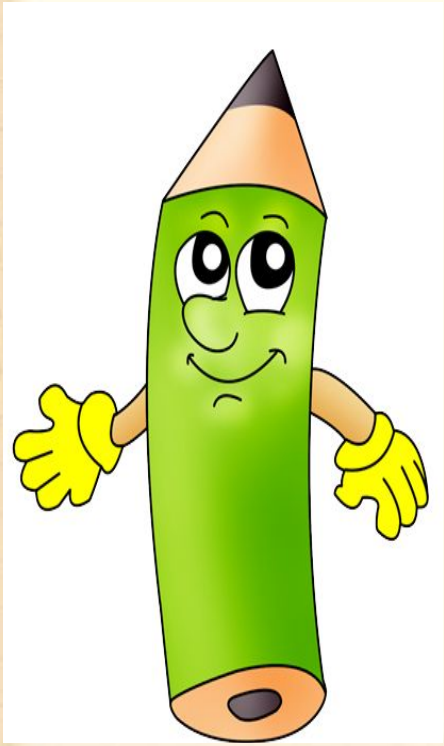

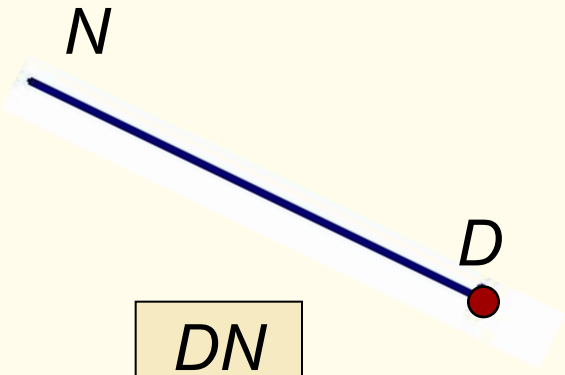

DN

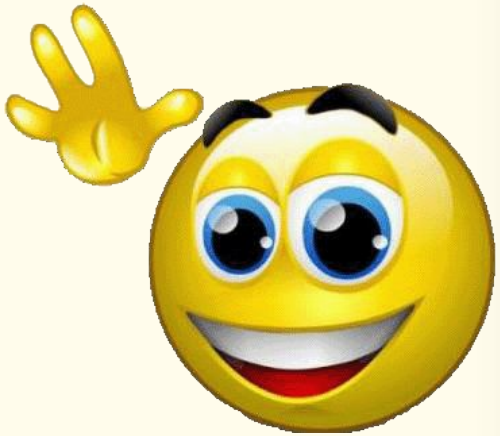

Задание № 3, с. 7

Прав ли Смайлик?

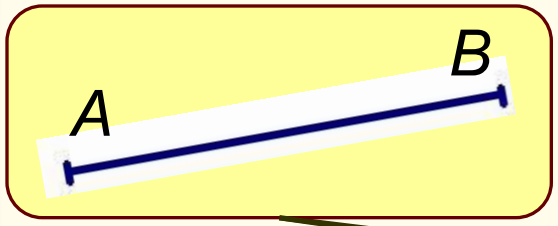

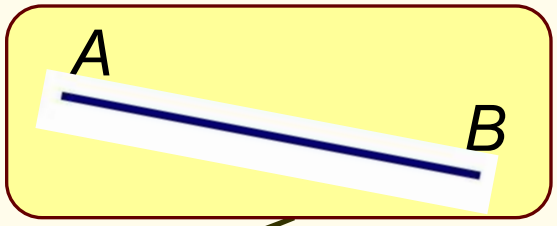

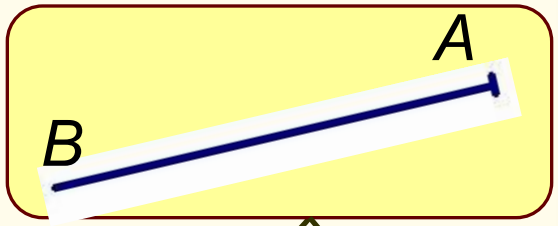

Прямая **AB**

Отрезок **AB**

Луч **AB**

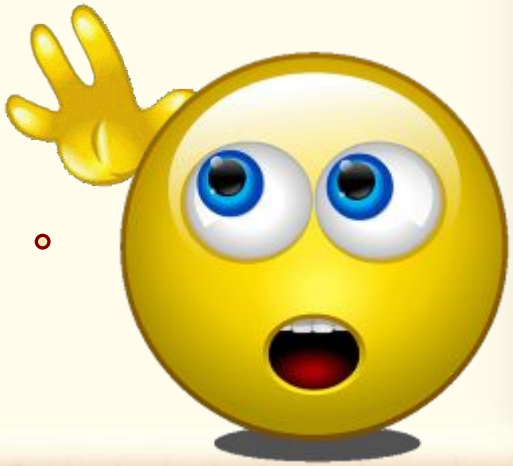

Где же я ошибся?

Задание № 4, с. 7

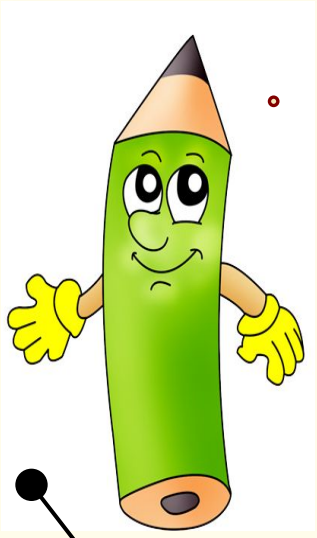

Найдите пересекающиеся лучи

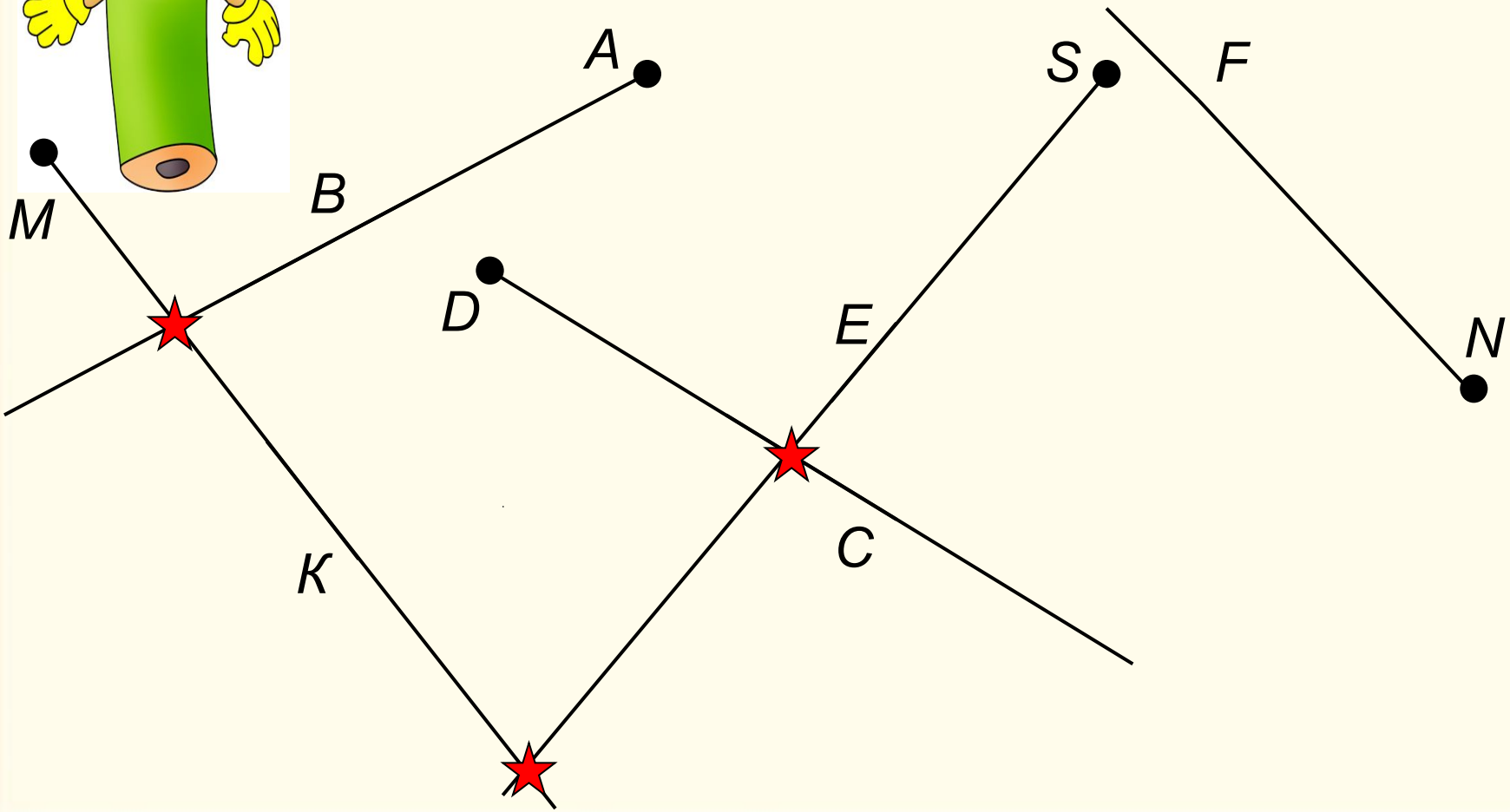

Задание № 7, с. 8

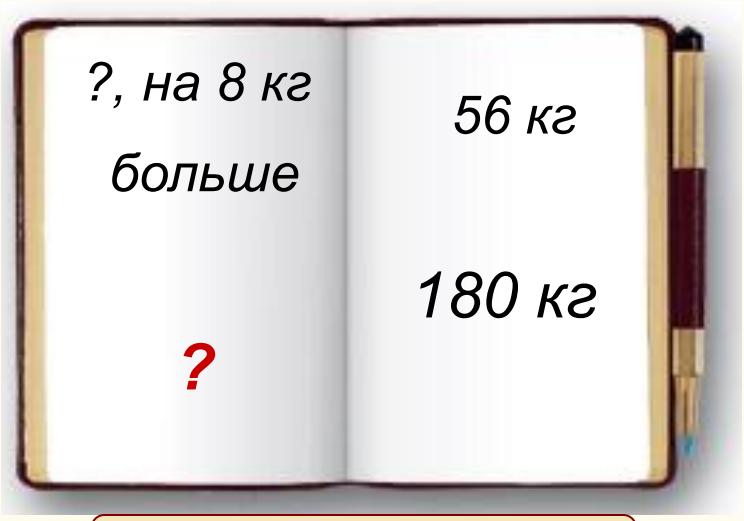

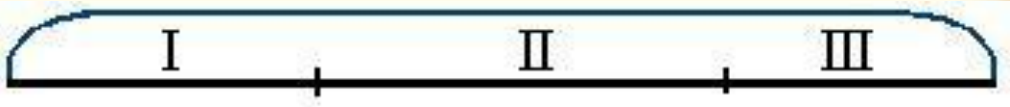

Проверка решения

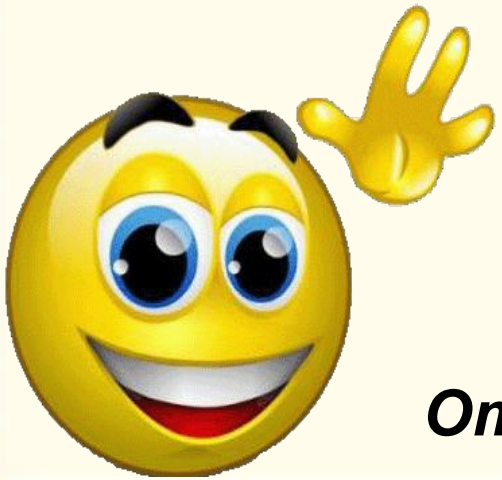

1) 56+8=64 (кг)- продали во II день.

2) 56+64=120 (кг)- продали за 2 дня.

3) 180-120=60 (кг)

Ответ: за III день продали 60 кг винограда.