"ДЕЦИМЕТР"

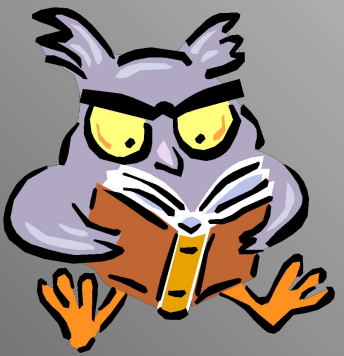

Цель урока

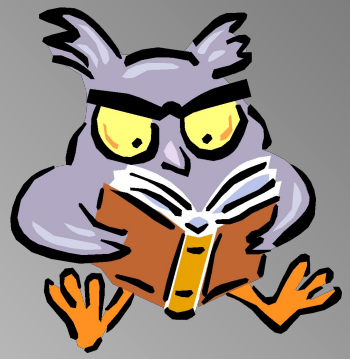

Познакомиться с новой единицей измерения времени – минутой. Уметь измерять время минутами. Уметь решать задачи с величиной время.

5 10 30 50 . .

10 30 50. .

10 30 50 70 90

Логическая задача

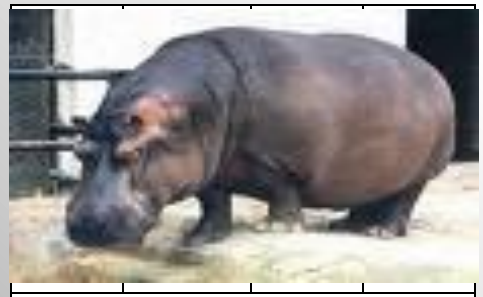

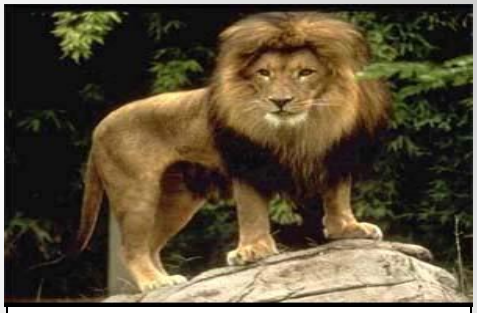

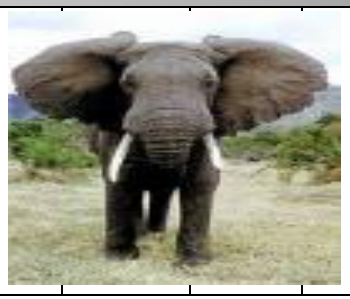

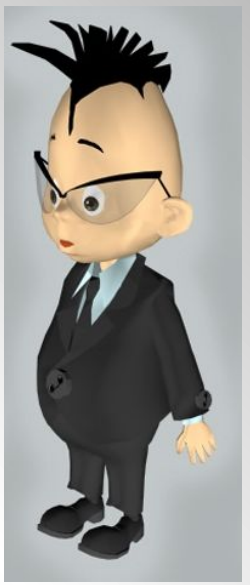

Угадайте, в какой клетке живёт каждый зверь,
если в 12-й клетке живёт лев,
слева от него – бегемот, а справа слон?

Логическая задача

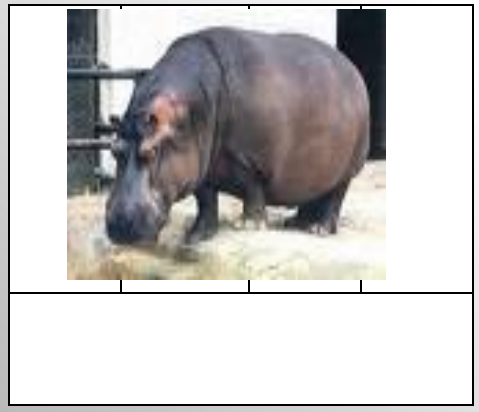

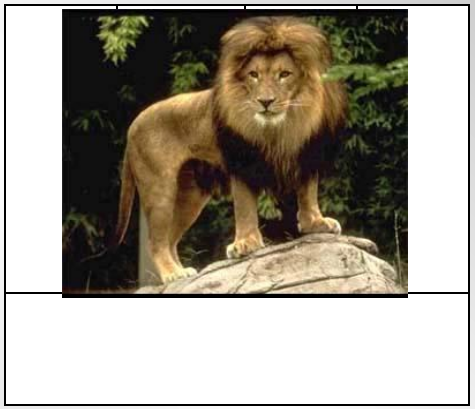

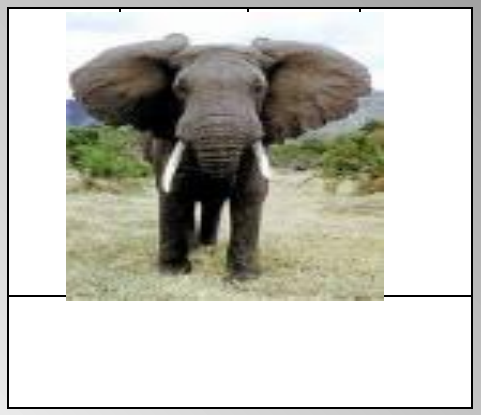

11 12 13

Сколько десятков и единиц в каждом из этих чисел?

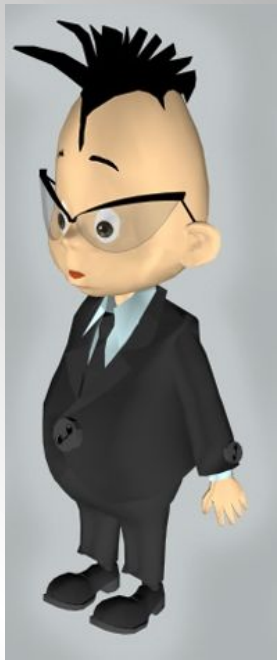

Решите задачу и подберите к нему схему:

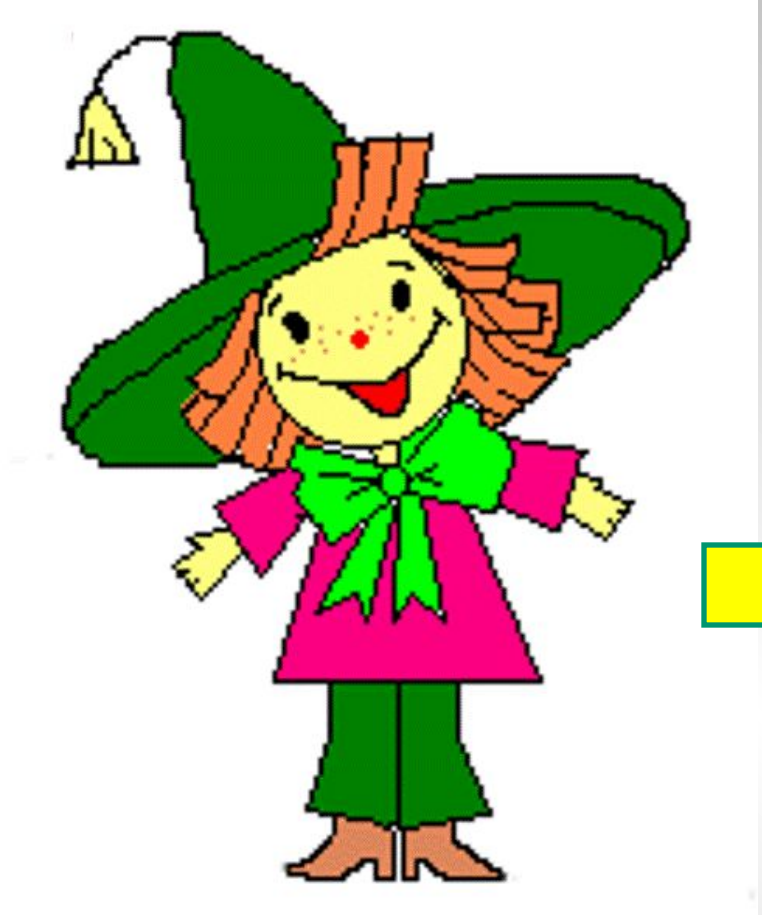

Длина первого отрезка 6 см, а второго на 4 см больше. Чему равна длина второго отрезка?

1 дм = 10 см

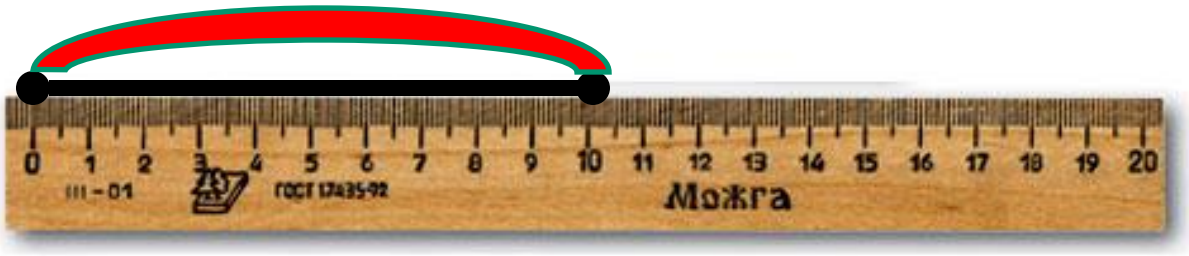

Что такое дециметр?

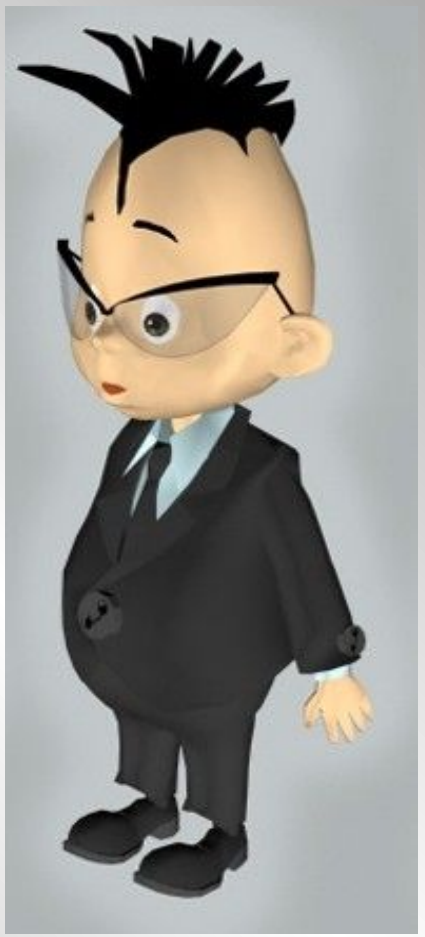

10 единиц- это 1 десяток, а 10 см –это 1 дм.

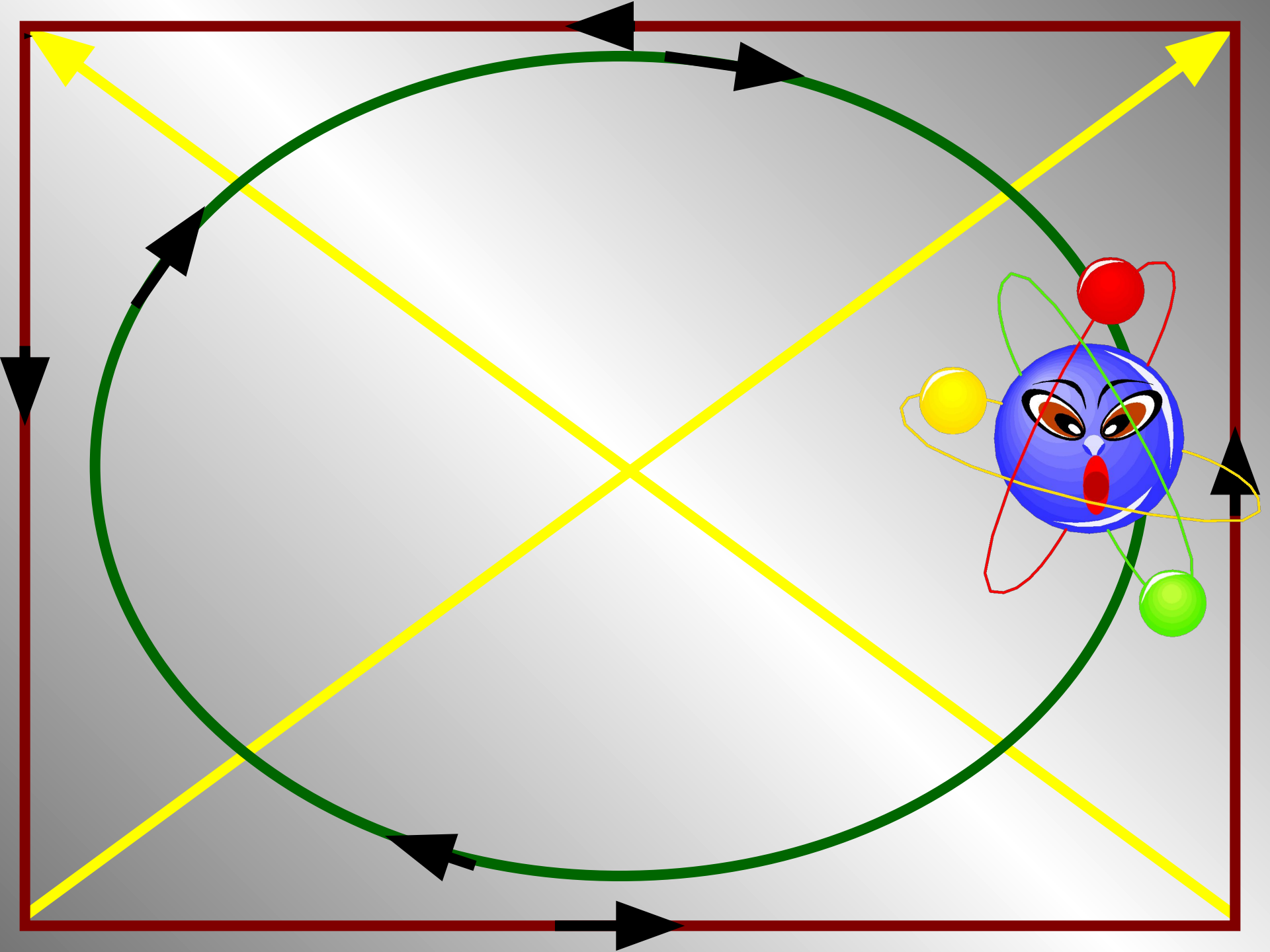

10 см= 1дм

1 дм = 10 см