Урок математики

tatbel.ucoz.ru

64 8 12 17 5 60 145 9 63

А А С У Р Ж Й С Д

tatbel.ucoz.ru

РАССУЖДАЙ

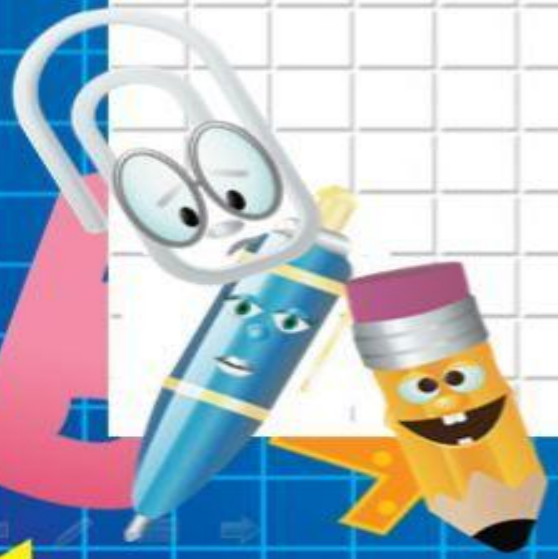

tatbel.ucoz.ru

- **Цель урока:** закрепить знания по темам «множество», «подмножества», «задачи на приведение к единице».

tatbel.ucoz.ru

$\in$ и $\notin$

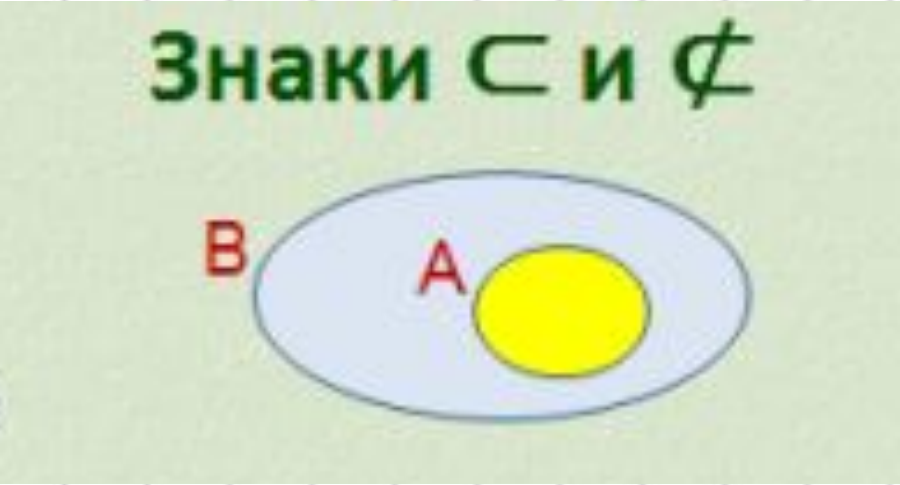

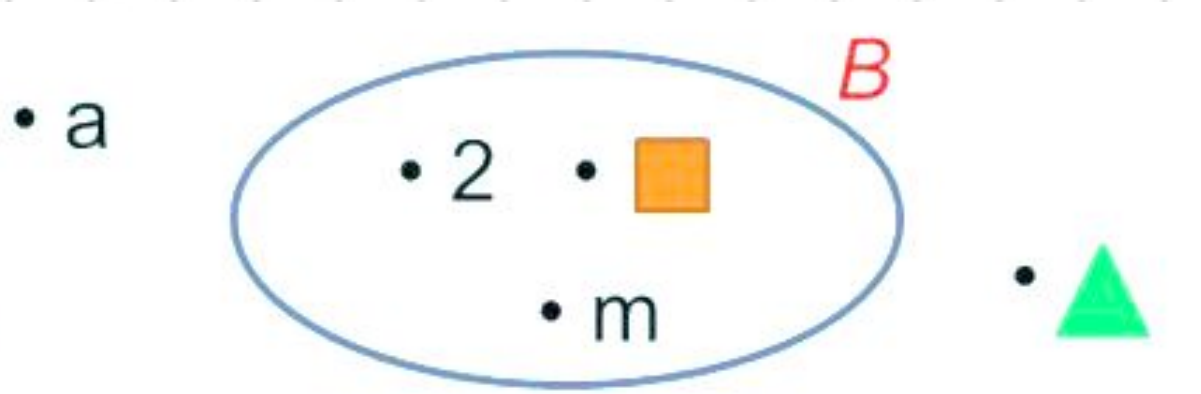

3 яб. — 42 руб.
5 яб. — ? руб.

1 яб. — ? руб.

tatbel.ucoz.ru

$\in$ и $\notin$

tatbel.ucoz.ru

- 3 мин – 240 м
- 6 мин – ? м
- 1 мин - ? м

1 - способ

1) 240 : 4 = 80 (м) — проходит в 1 минуту

2) 80 • 6 = 480 (м) –проходит за 6 минут

Выражение: (240:4) • 6 = 480

2 - способ

1) 6:3 = 2 (раза) – во столько раз больше пройдет Антон

2) 240 • 2 = 480 (м) – пройдет Антон за 6 минут

Выражение: 240 • (6:2) = 480

Ответ: За 6 минут Антон пройдет 480 метров.

tatbel.ucoz.ru

Самостоятельна
я работа

tatbel.ucoz.ru

№ 1 (б)

1 - способ

1) Найдем, сколько деталей в час делает рабочий:

$18 : 2 = 9$ (деталей).

2) Найдем, сколько деталей он сделает за смену:

$9 \cdot 8 = 72$ (детали).

Выражение:

$18 : 2 \cdot 9 = 72$ (дет).

2 — способ:

1) Найдем, во сколько раз больше времени будет у рабочего:

$8 : 2 = 4$ (раза).

2) Найдем, сколько деталей он изготовит за это время:

$18 \cdot 4 = 72$ (детали).

Ответ: 72 детали он изготовит за смену.

tatbel.ucoz.ru

№5

700 - 160 : 2 = 620

584 + 0 : 216 = 584

(525 - 525) · (396 + 489) = 0

(800 - 200 + 40) : (201 - 200) = 640

dzor

tatbel.ucoz.ru

8. а)

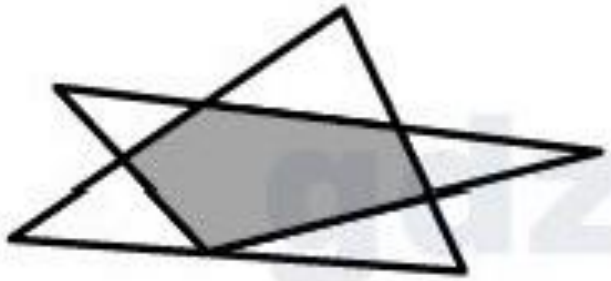

Пересечением является пятиугольник

б)

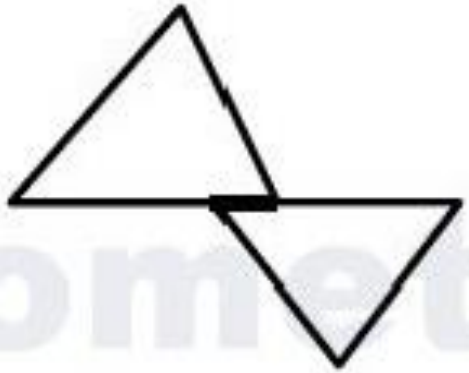

Пересечением является отрезок

в)

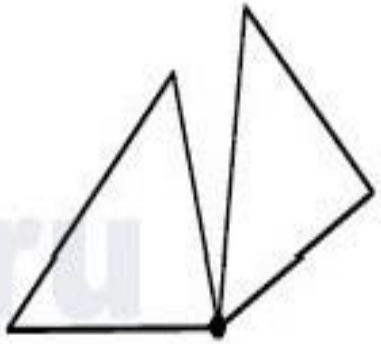

Пересечением является точка

gdzometr.ru

tatbel.ucoz.ru

Лесенка успеха

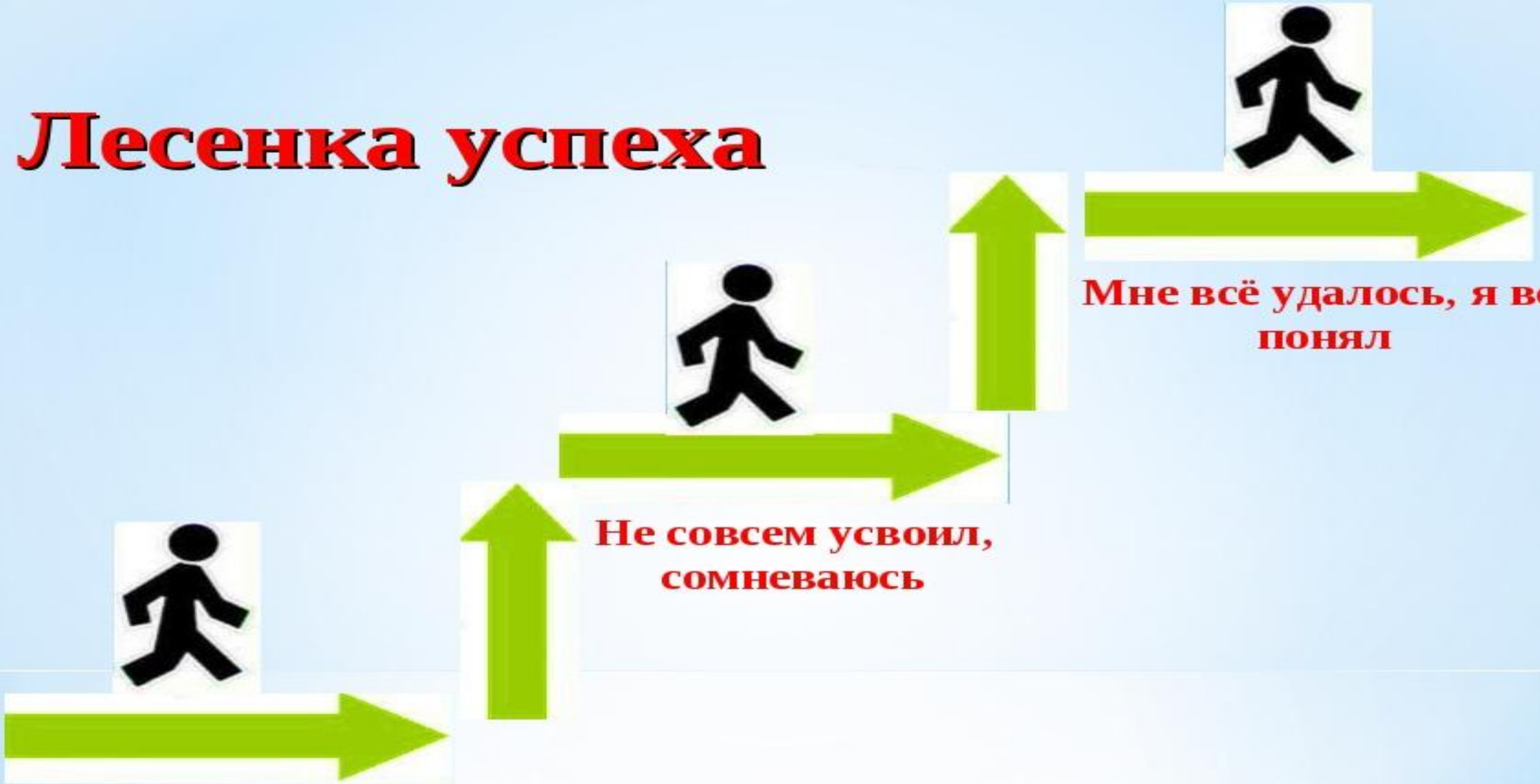