Урок математики в 1 классе А «Состав чисел в пределах 10».

МБОУ «СОШ с углублённым изучением отдельных предметов №28» г. Курска
Учитель: Харламова Л.Н.

Игра «8 треугольников»

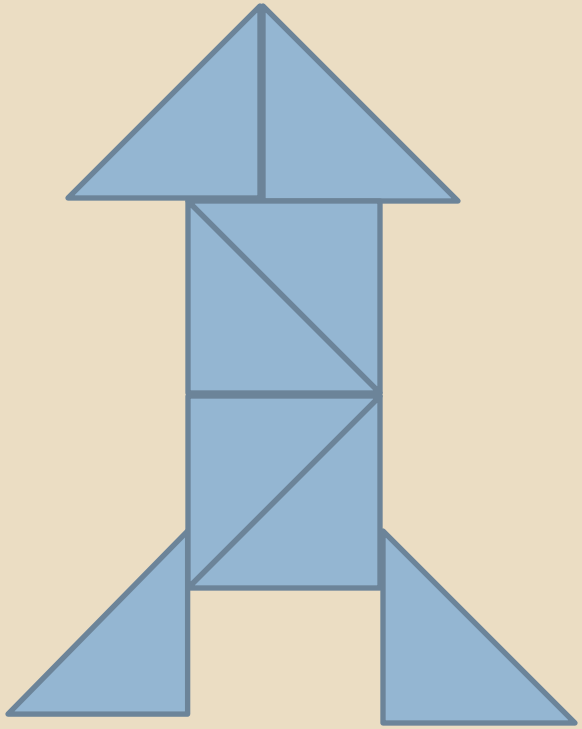

1, 2, *, 4, *, 6, 7, *, 9, *.

Сколько здесь чисел, которые меньше 6, но больше 2?

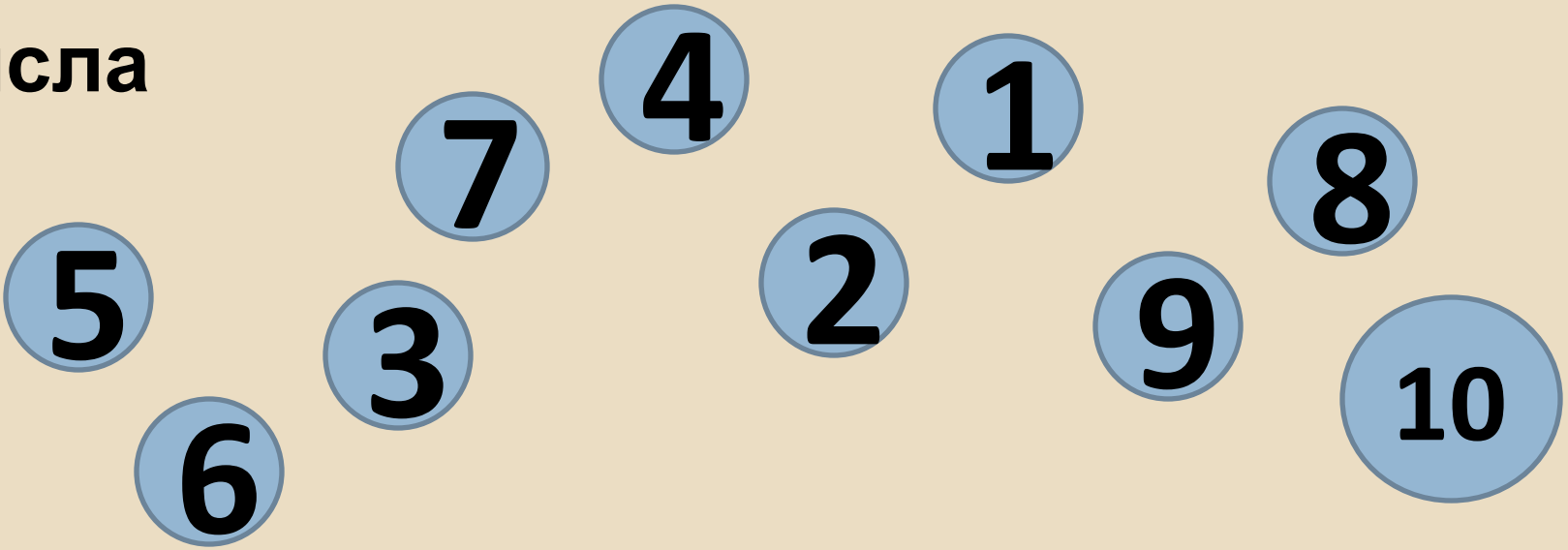

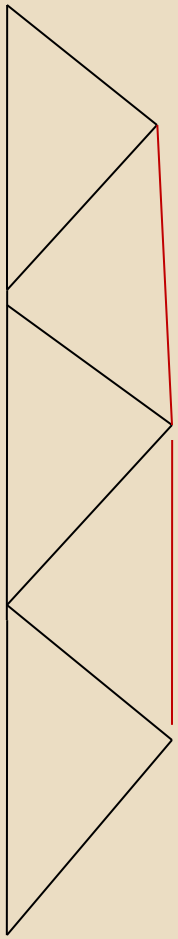

Назовите чётные числа

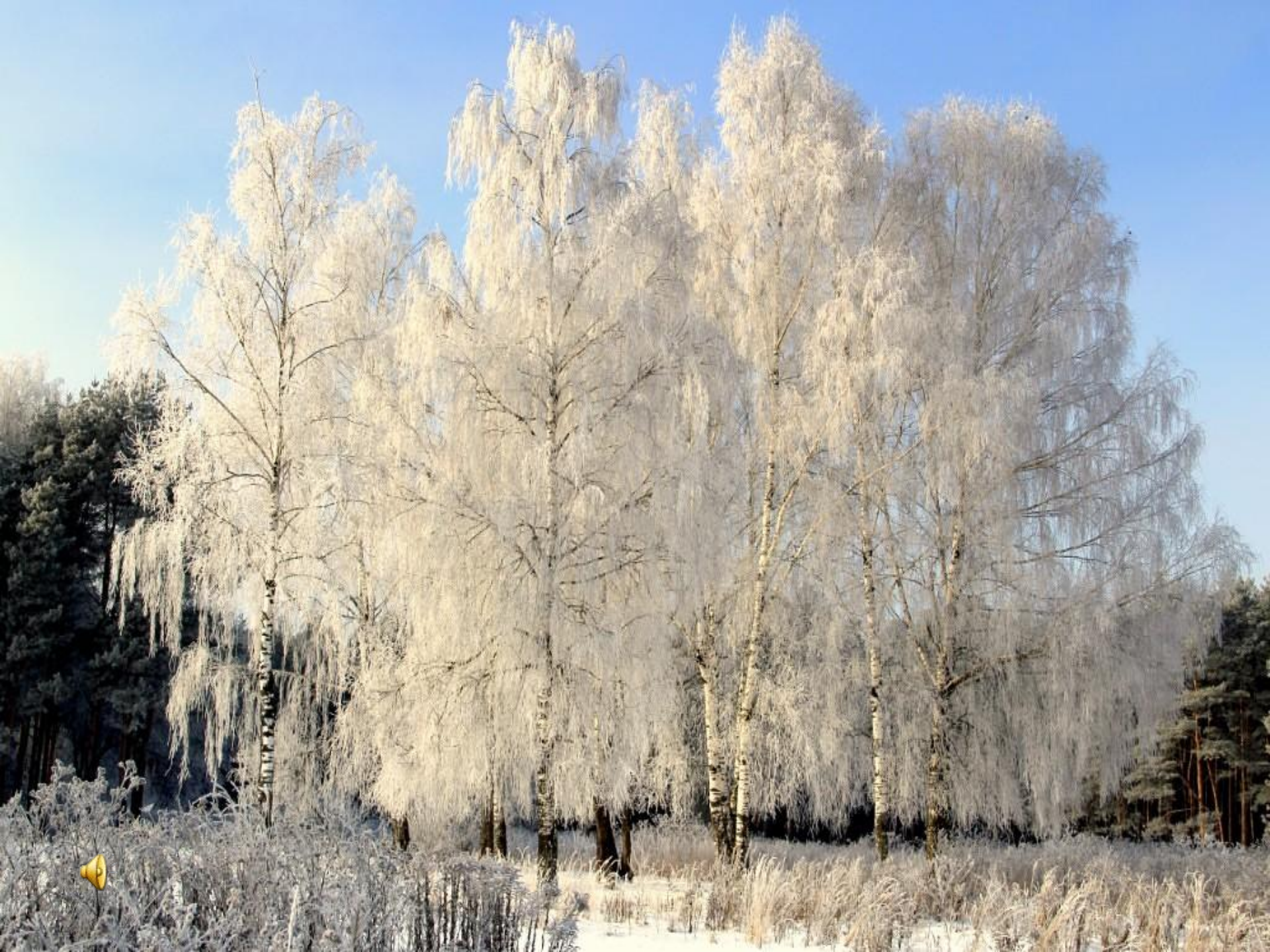

Выложите из 9 палочек такую фигуру.

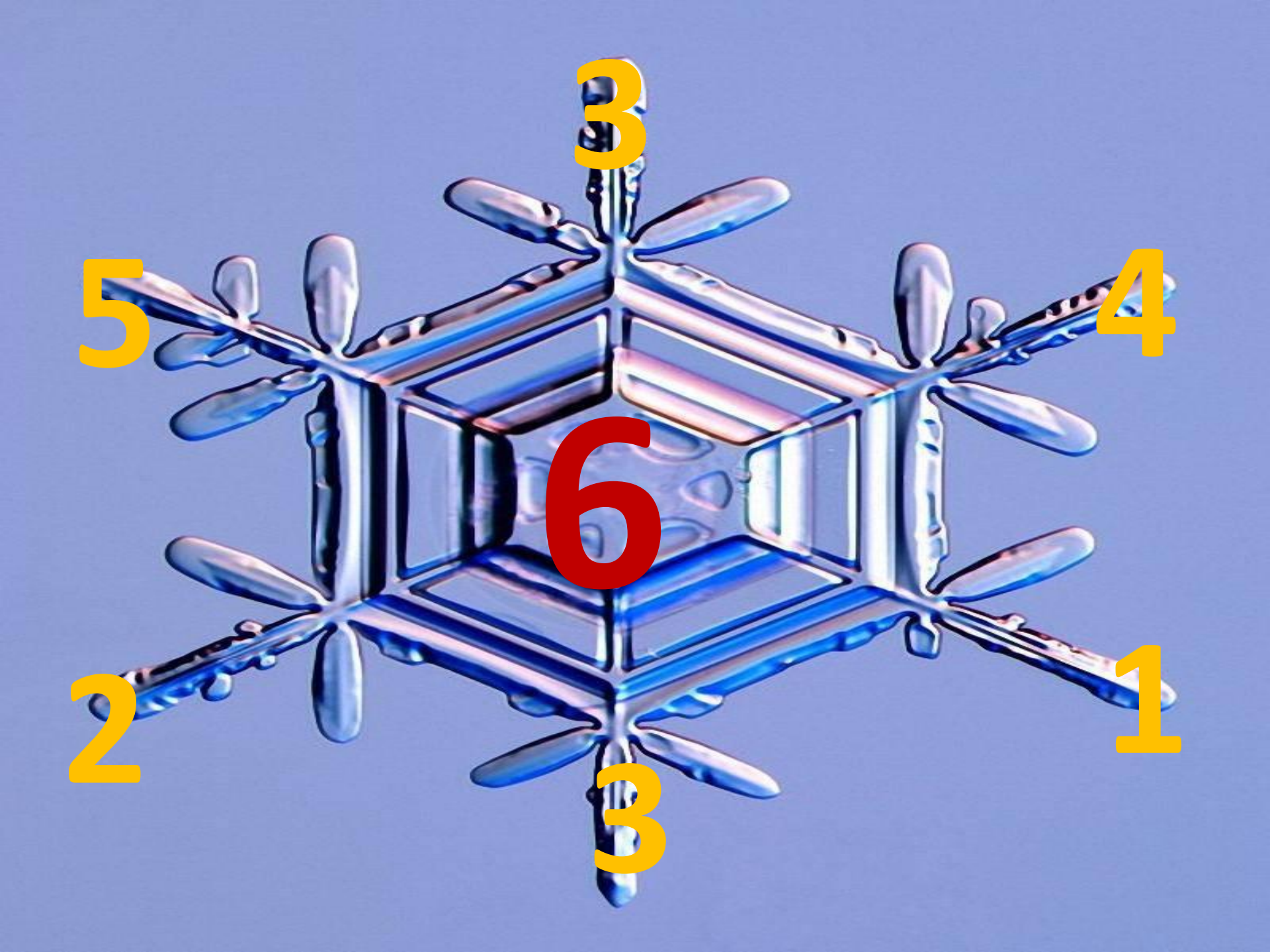

Догадайся, как переложить 2 палочки, чтобы стало 4 треугольника.

Сколько получилось четырёхугольников?

3
5
4
6
2
1
3

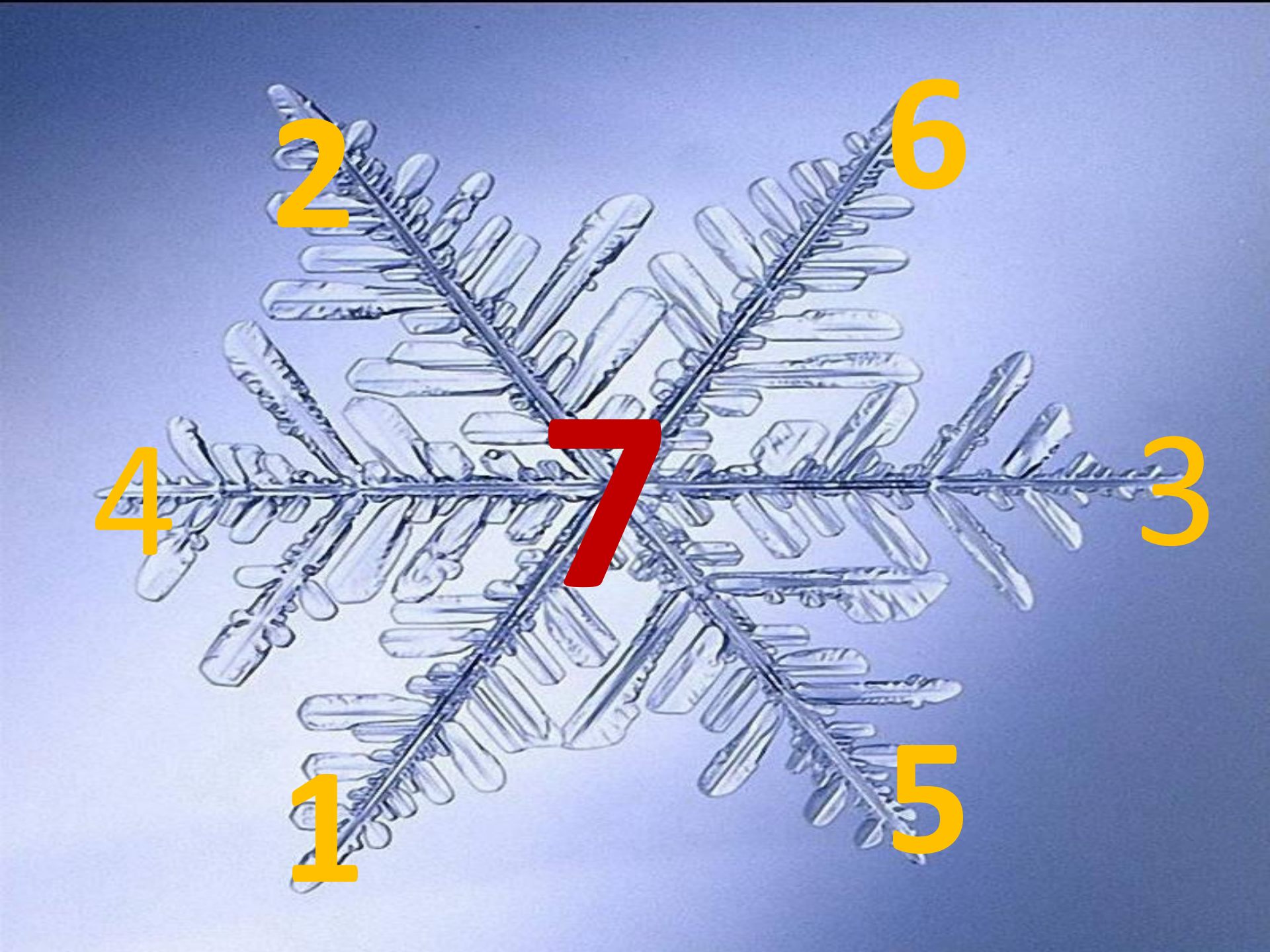
2
6
4
7
3
1
5

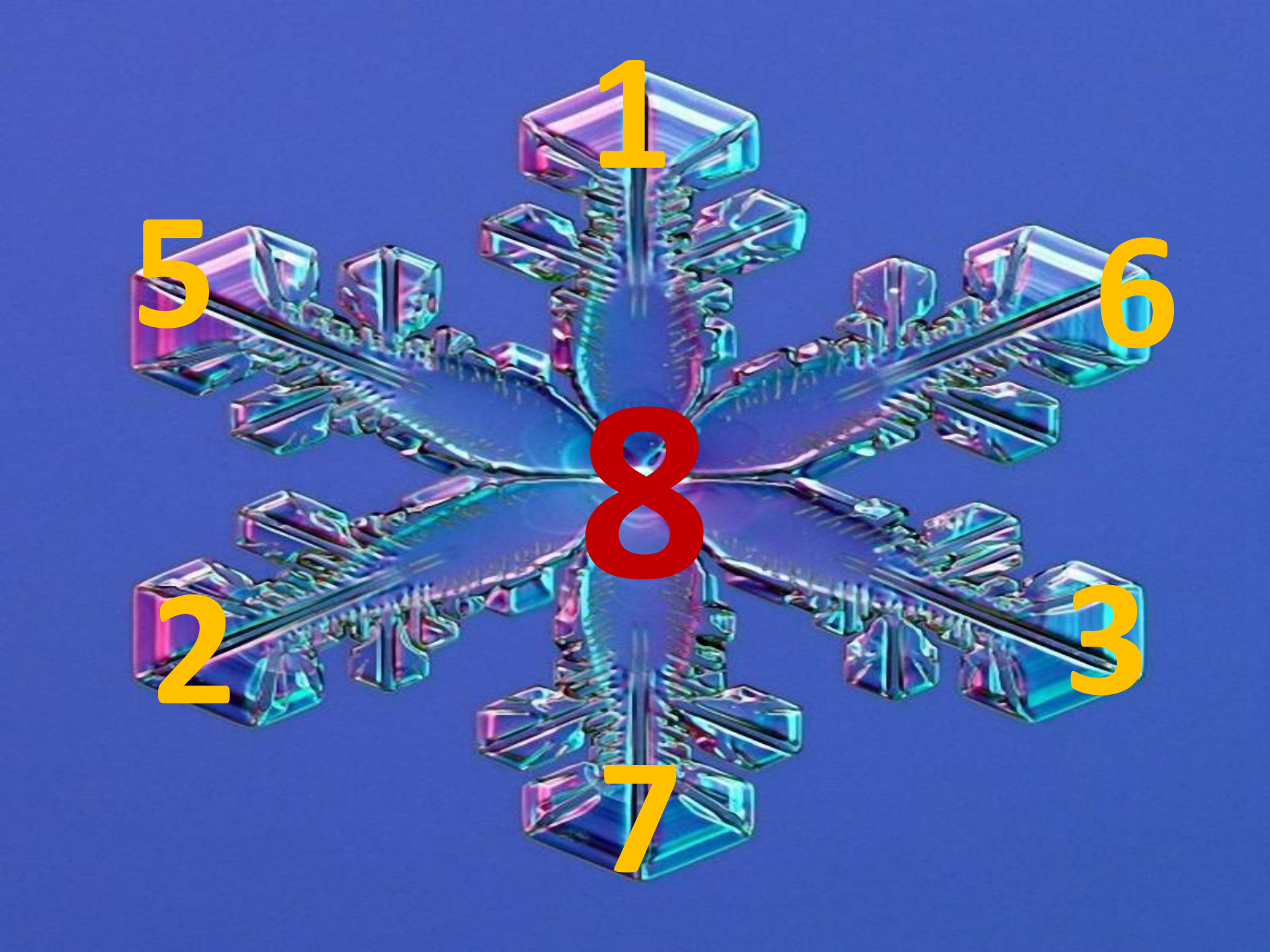
1
5
6
8
2
3
7

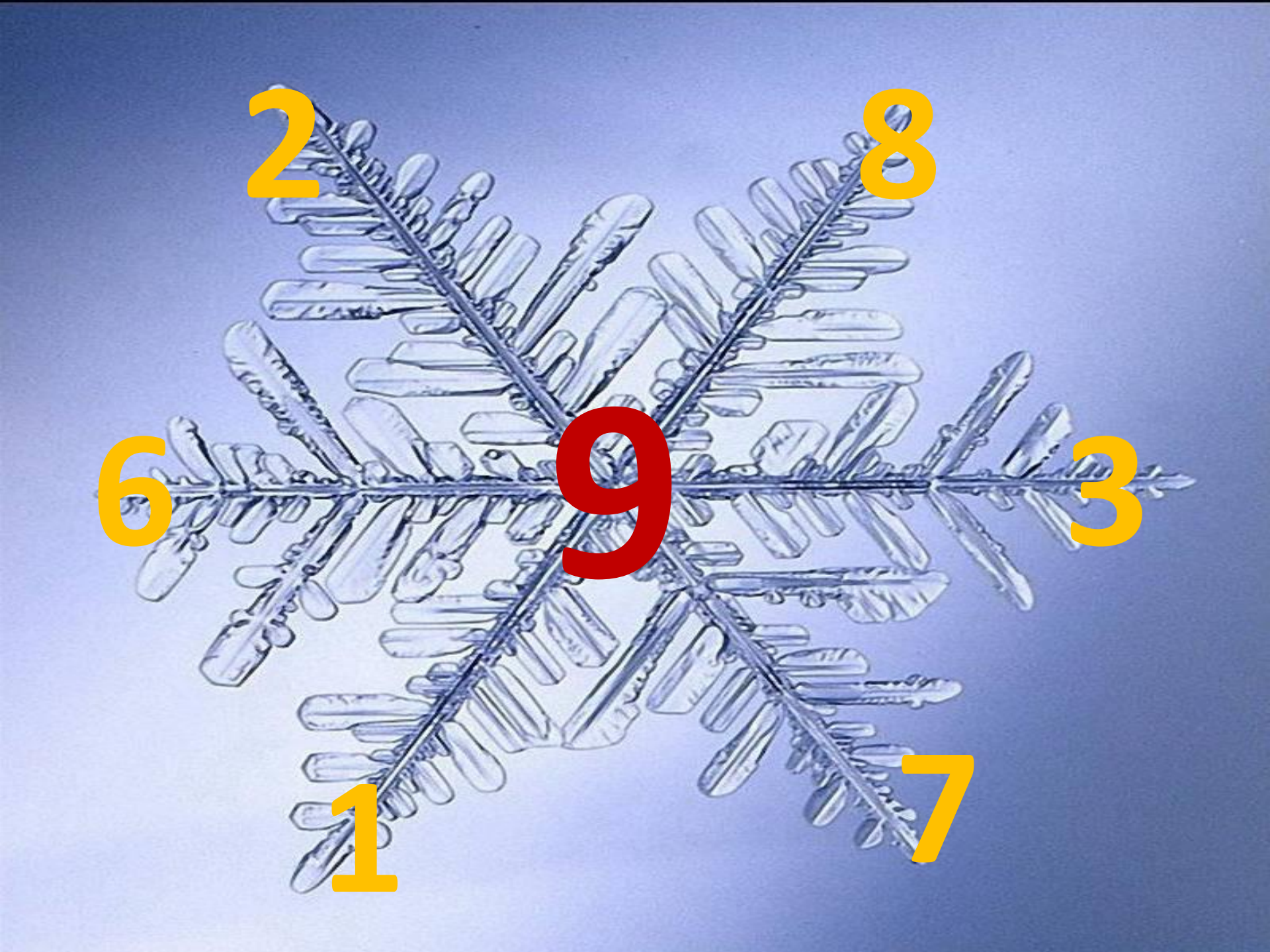
2
8
6
9
3
1
7

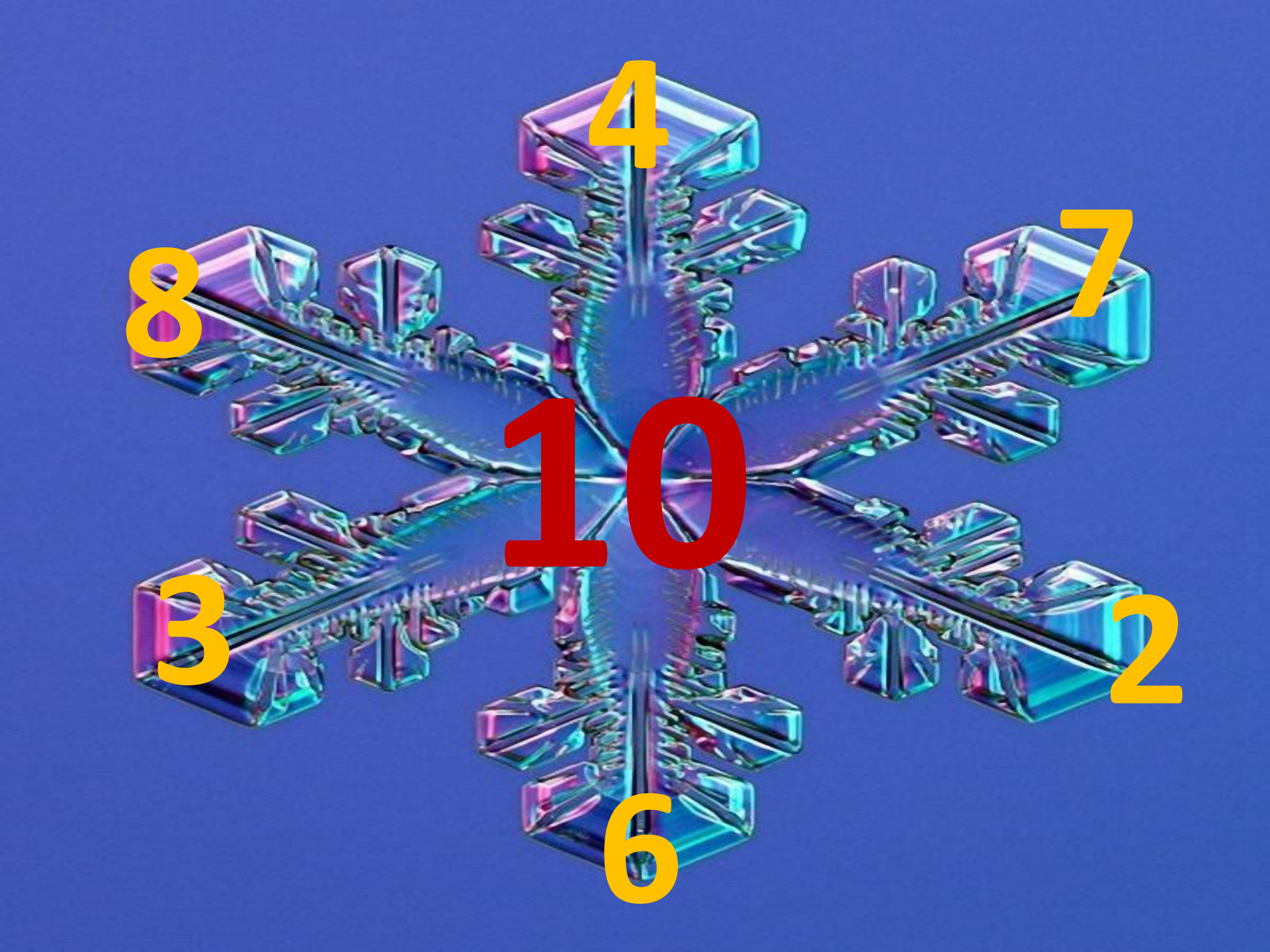
4
7
8
10
3
2
6

Стр.1
8

№3

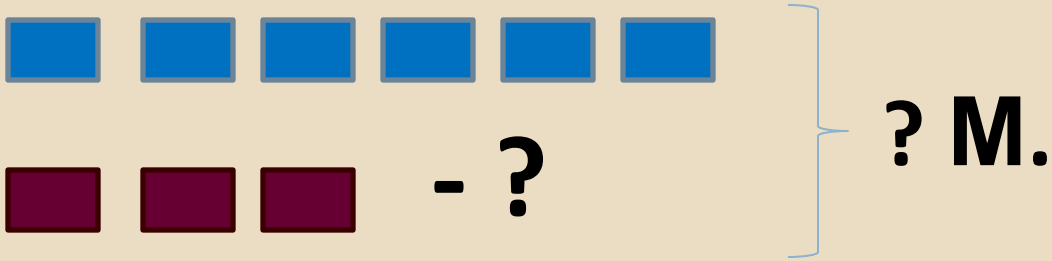

1.) 6 - 3 = 3 (м.)

2.) 6 + 3 = 9 (м.)

Ответ: 9 марок.

№4

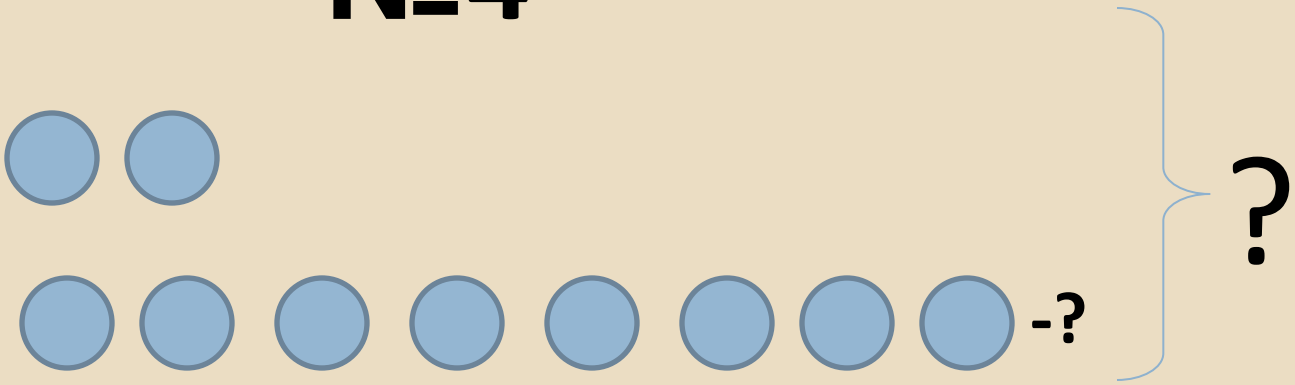

Носк

Кофта

1.) 2 + 6 = 8 (м.)

2.) 2 + 8 =10(м.)

Ответ: 10 мотков.

Реши задачу

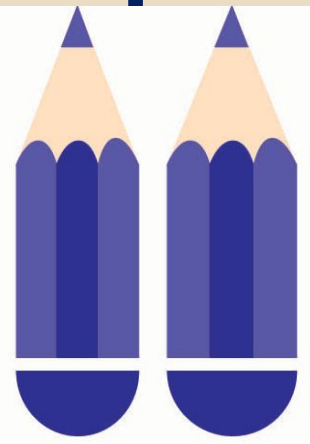

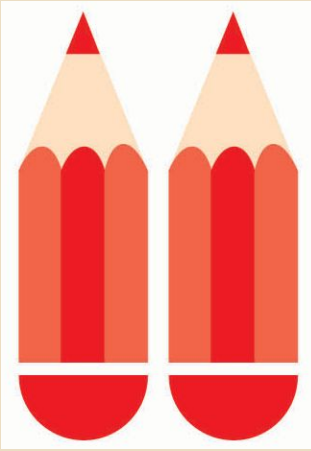

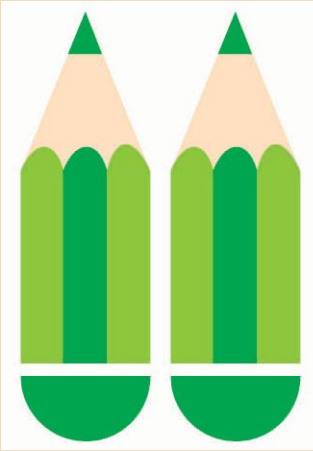

В коробке 2 синих карандаша, по столько же красных и зелёных. Сколько карандашей в коробке?

Молодцы!