Знакомство с понятием «ЗАДАЧА» 1 класс

Цель урока: познакомить с понятием «задача», со структурой задачи (условие, вопрос, решение, ответ).

Планируемые результаты:

-учащиеся научатся выполнять анализ задачи;

-выделять задачи из предложенных текстов;

- записывать решение и ответ задачи.

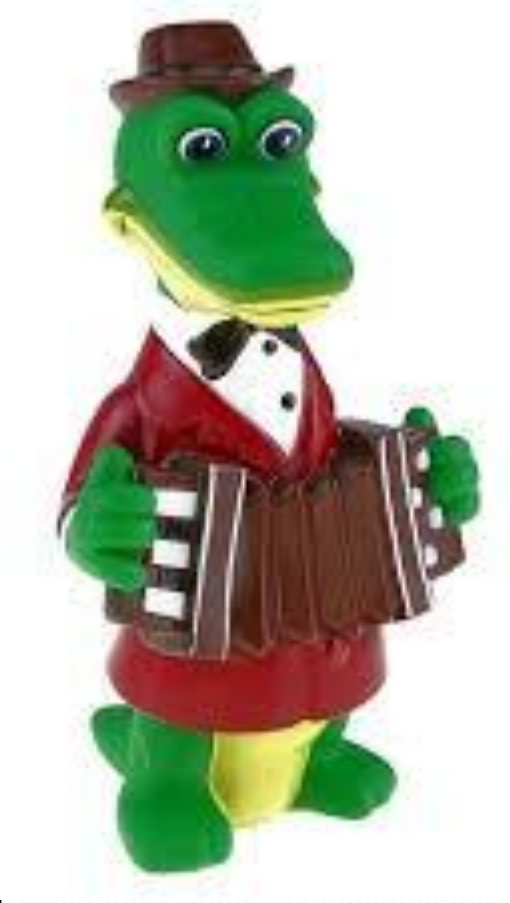

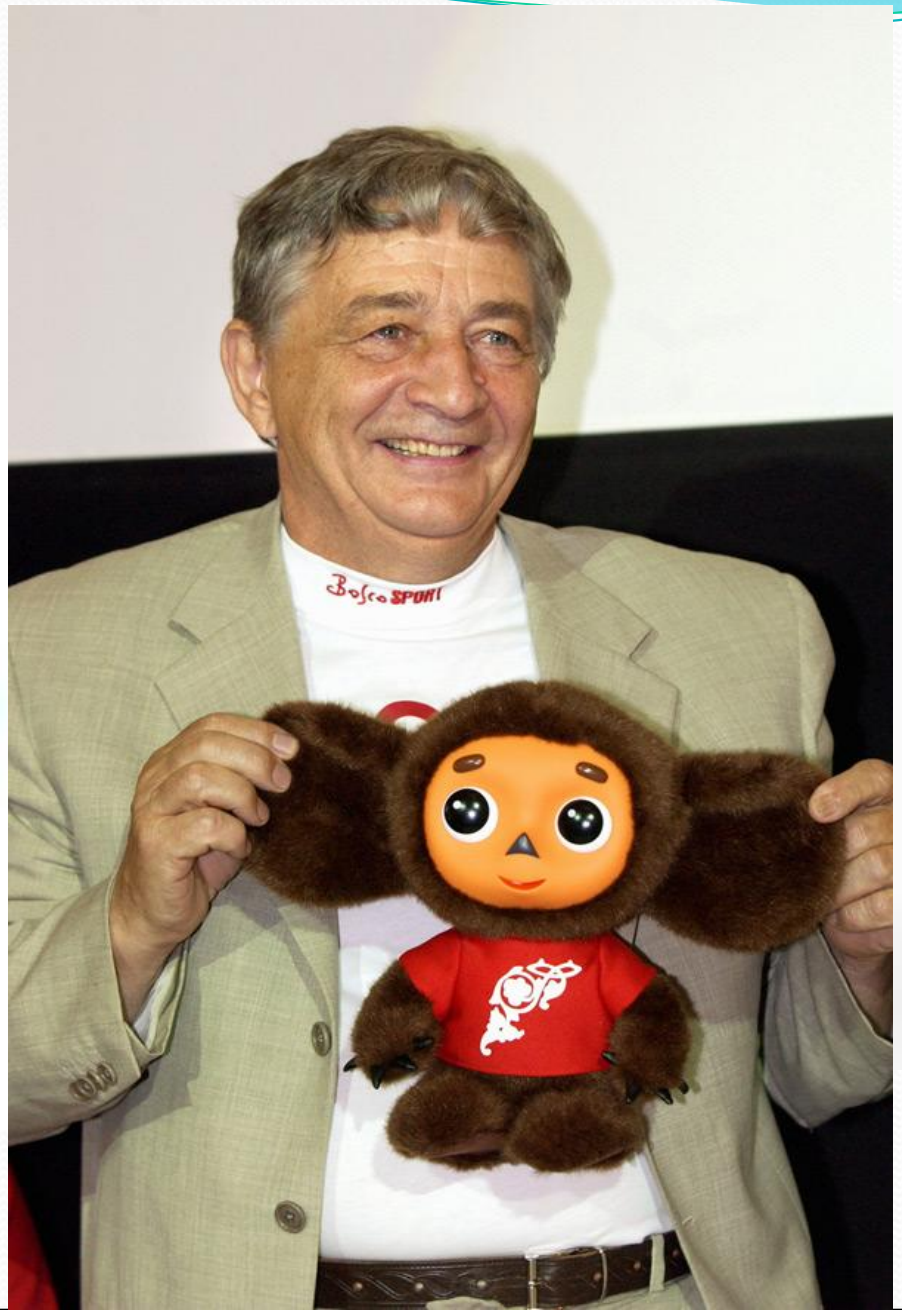
Bosco SPORT

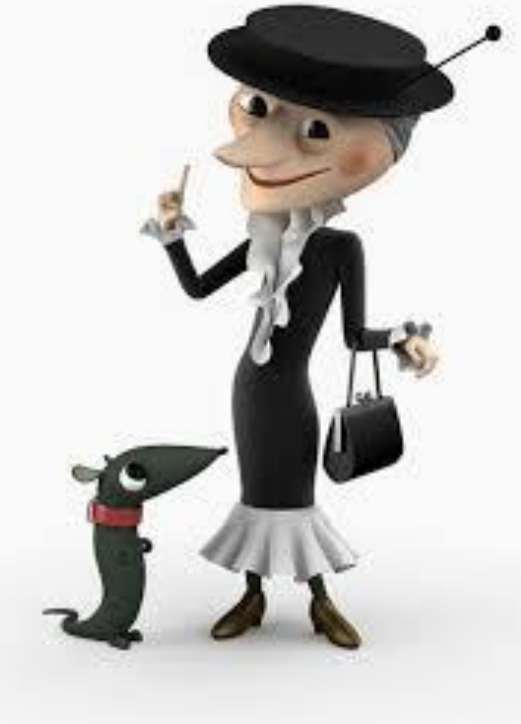

$4 < 6$

$7 - 1 = 6$

$5 + 1 \cancel{<} > 3$

$9 \cancel{<} > 7$

$8 = 8$

$4 + 2 > 10$

Физминутка

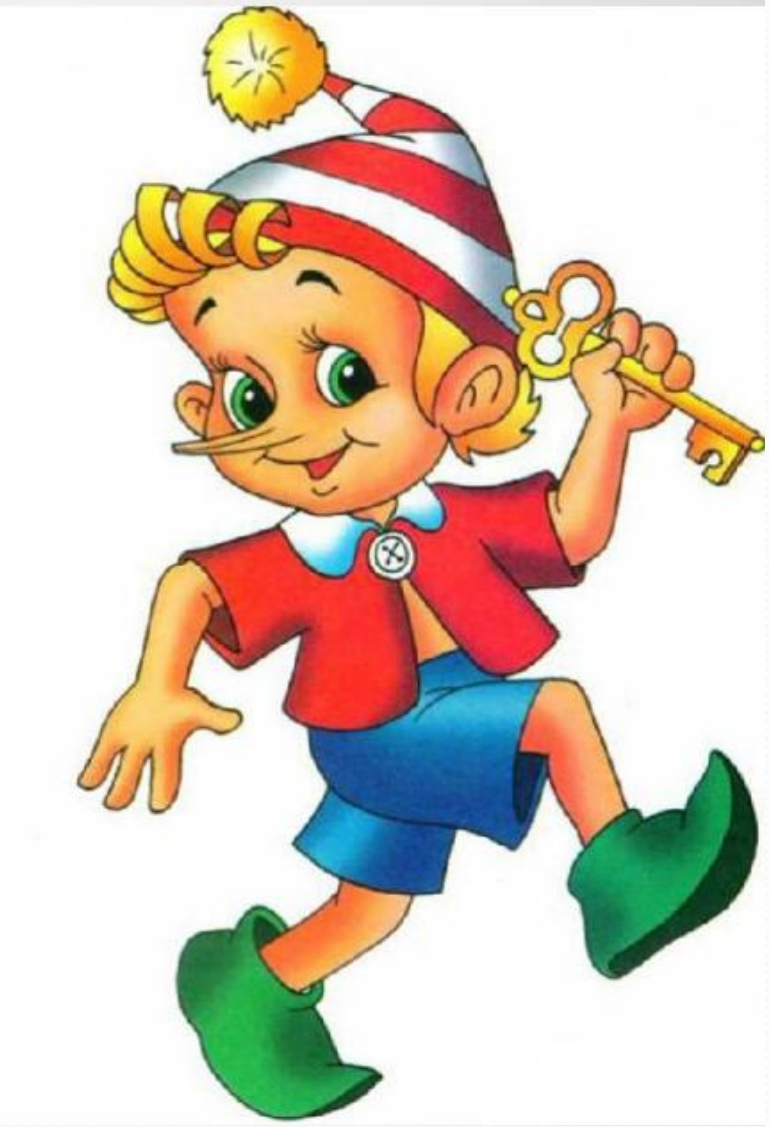

Буратино купил 2 груши и 1яблоко. Сколько всего фруктов купил Буратино?

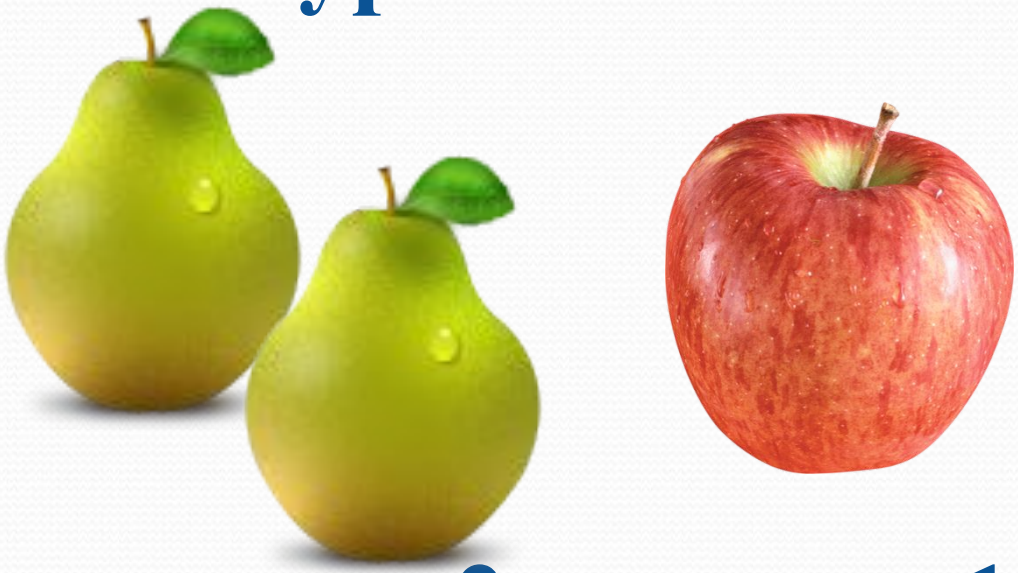

На рынке купили 2 груши и 1 яблоко.

Фрукты очень полезные.

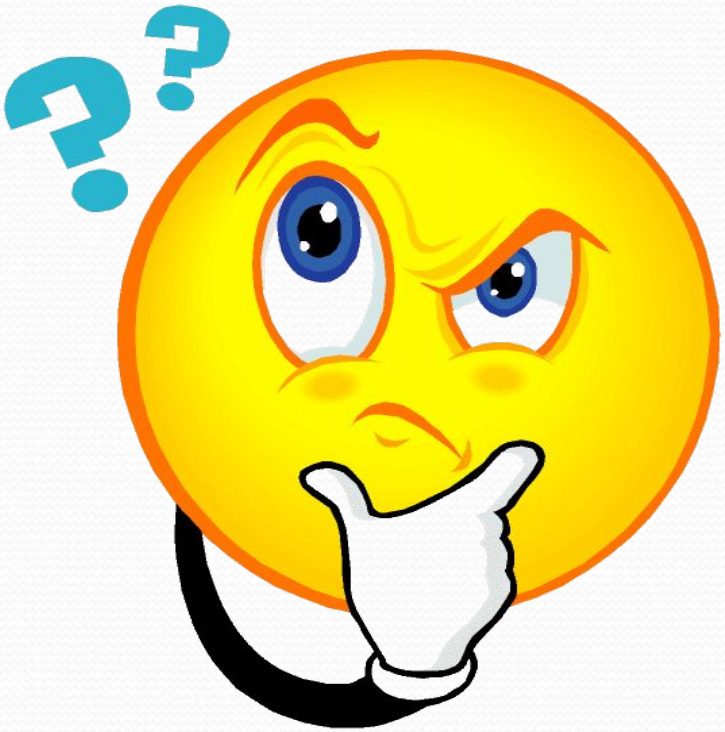

З А Д А Ч А

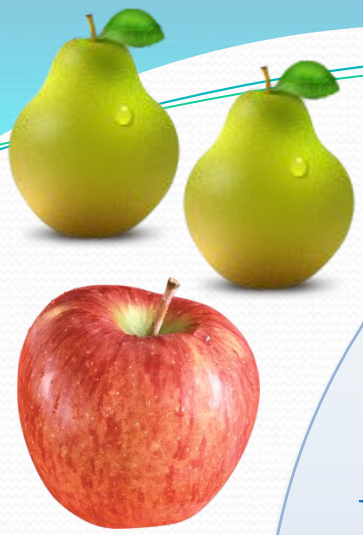

1. Условие	2 . Вопрос
3. Решение	4. Ответ

Сколько всего фруктов купили?

2 + 1 = 3(ф.)

Всего купили 3 фрукта.

Условие задачи –

это то, о ком или о чём говорится в задаче и что нам известно.

Вопрос задачи –

это то, что нужно узнать.

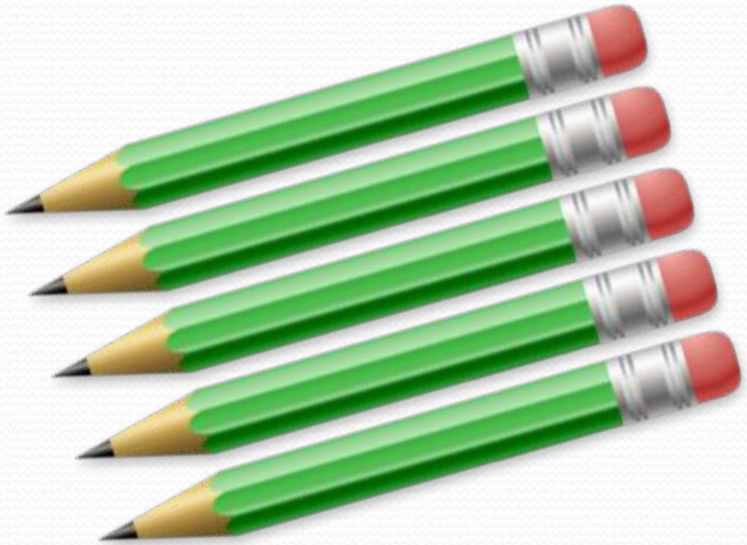

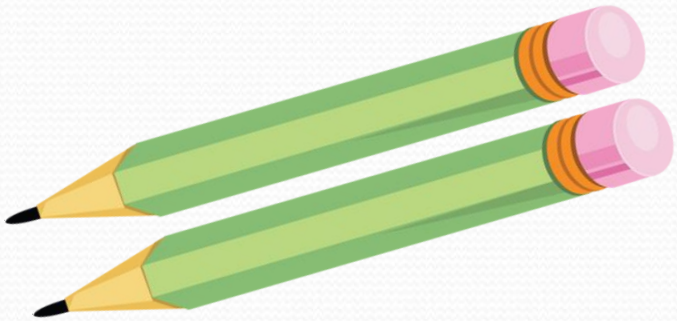

У Незнайки было 5 карандашей, а у Знайки 2 карандаша.

Сколько всего карандашей было у друзей?

Решение: **5 + 2 = 7 (к.)**

Ответ: **7 карандашей.**

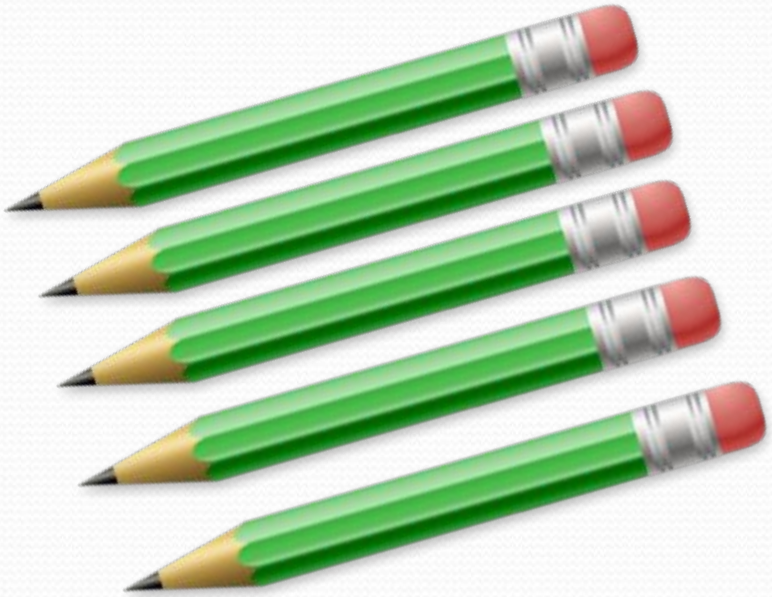

У Крокодила Гены было 5 карандашей. 2 карандаша он подарил Чебурашке. Сколько карандашей у него осталось?

5 – 2 = 3 (к.)

Слава сделал

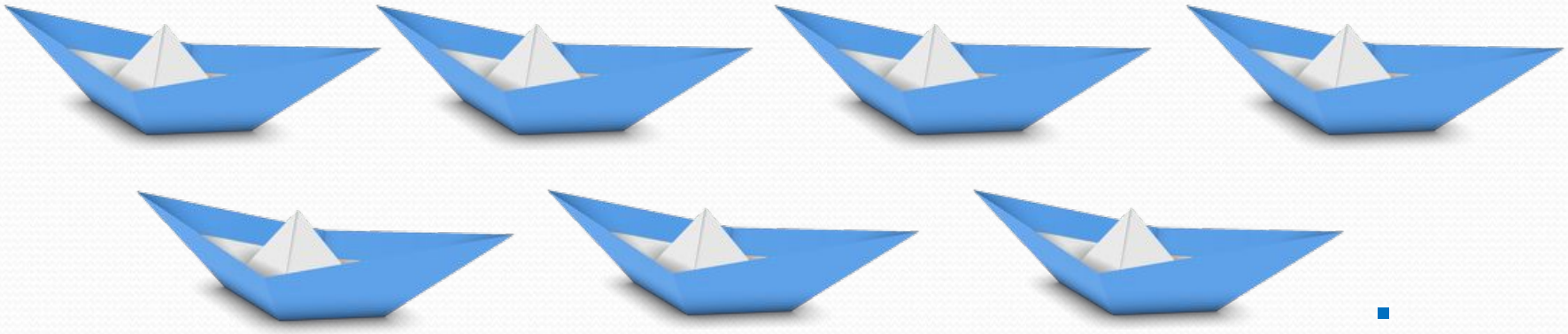

.

Он отдал товарищу 2 кораблика. Сколько корабликов осталось у Славы?

7 – 2 = 5 (к.)

Ответ: 5 корабликов.

Найди задачу:

1. У Маши 4 конфеты. Сколько конфет у Маши?

2. У Маши 4 конфеты, а у Миши 2 конфеты. Сколько конфет у девочек?

$4 + 2 = 6$ (к.)

3. Вкусные ли были конфеты?

Ответ: 6 конфет.

Соедини стрелками:

В автобусе ехало 5 человек.
На остановке вошли
еще 2 человека.

Ответ: 7 человек.

Сколько человек стало
в автобусе?

5 + 2 = 7 (чел.)

ОТВЕТ

УСЛОВИЕ

РЕШЕНИЕ

ВОПРОС

Условие задачи

Вопрос задачи

Решение

Ответ

Молодцы!

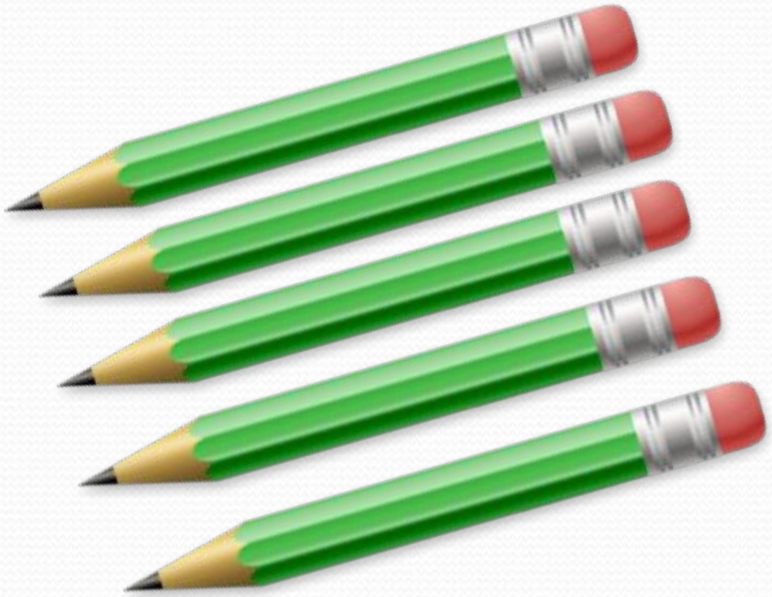

У Крокодила Гены было 5 карандашей. 2 карандаша он подарил Чебурашке. Сколько карандашей у него осталось?

5 – 2 = 3 (к.)

Найди задачу:

1. У Ани 4 конфеты. Сколько конфет у Ани?
2. Сколько конфет у девочек?
5. У Ани 4 конфеты, а у Светы 2 конфеты. Сколько конфет у девочек?
3. У Ани 4 конфеты, а у Светы 2 конфеты.
4. Вкусные эти были конфеты?

4 + 2 = 6 (к.)

Ответ: 6 конфет.