Добрый день!

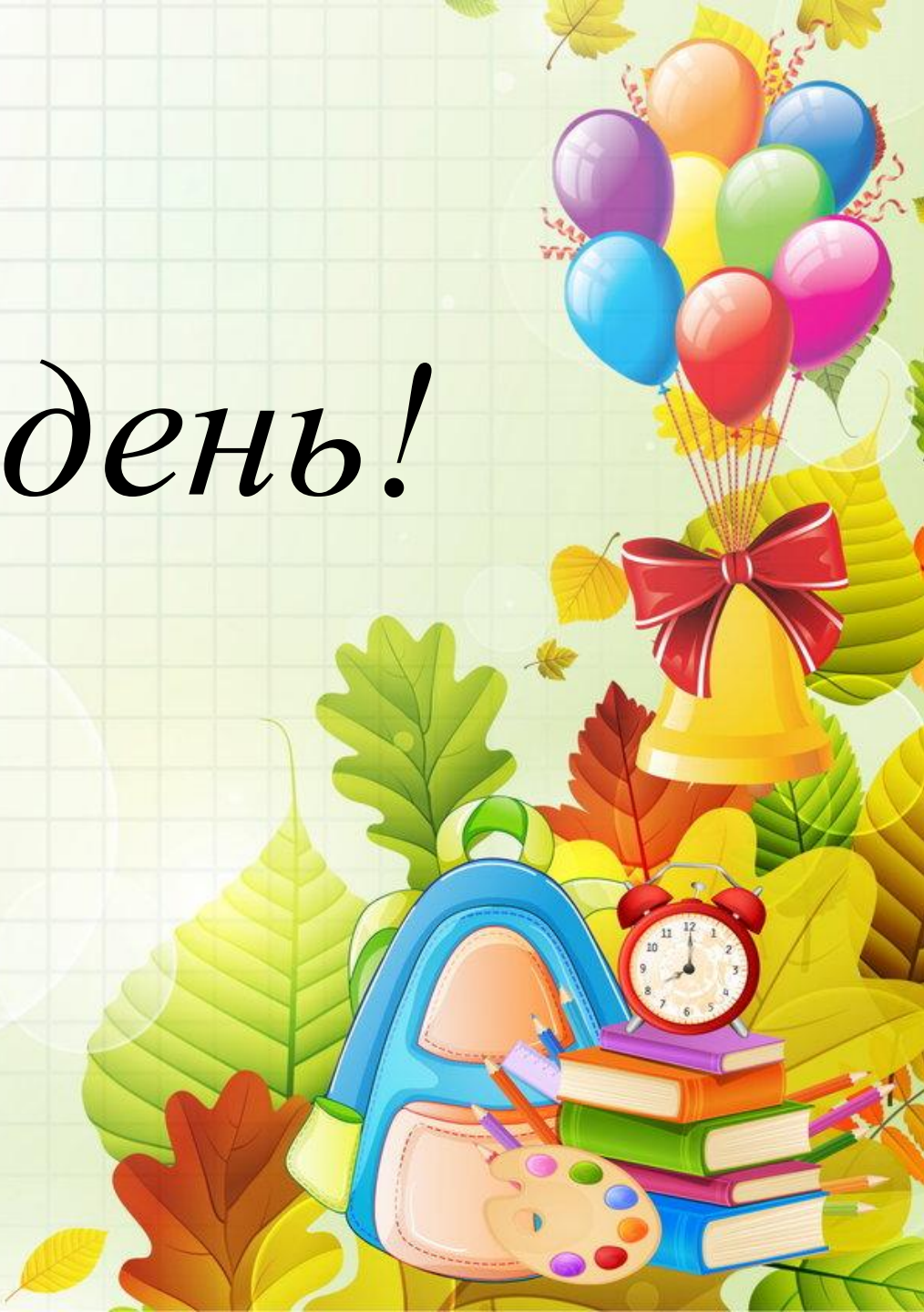

– Решите логическую задачу.

Когда матери будет 41 год, дочери будет 11 лет. Сейчас матери 33 года. Сколько лет дочери?

– Распределите числа от 1 до 8 по клеткам прямоугольника так, чтобы сумма чисел в каждом столбике и в каждой строке была одной и той же.

8	2	3	5
1	7	6	4

290+10(Ь)=	860+40 (Т)=
710+90 (Р)=	760-40 (Е)=
240-30 (Н)=	170+30 (И)=
50+450 (О)=	360+40 (Л)=

890-730 (К)=
80+520 (Г)=
70+630 (У)=

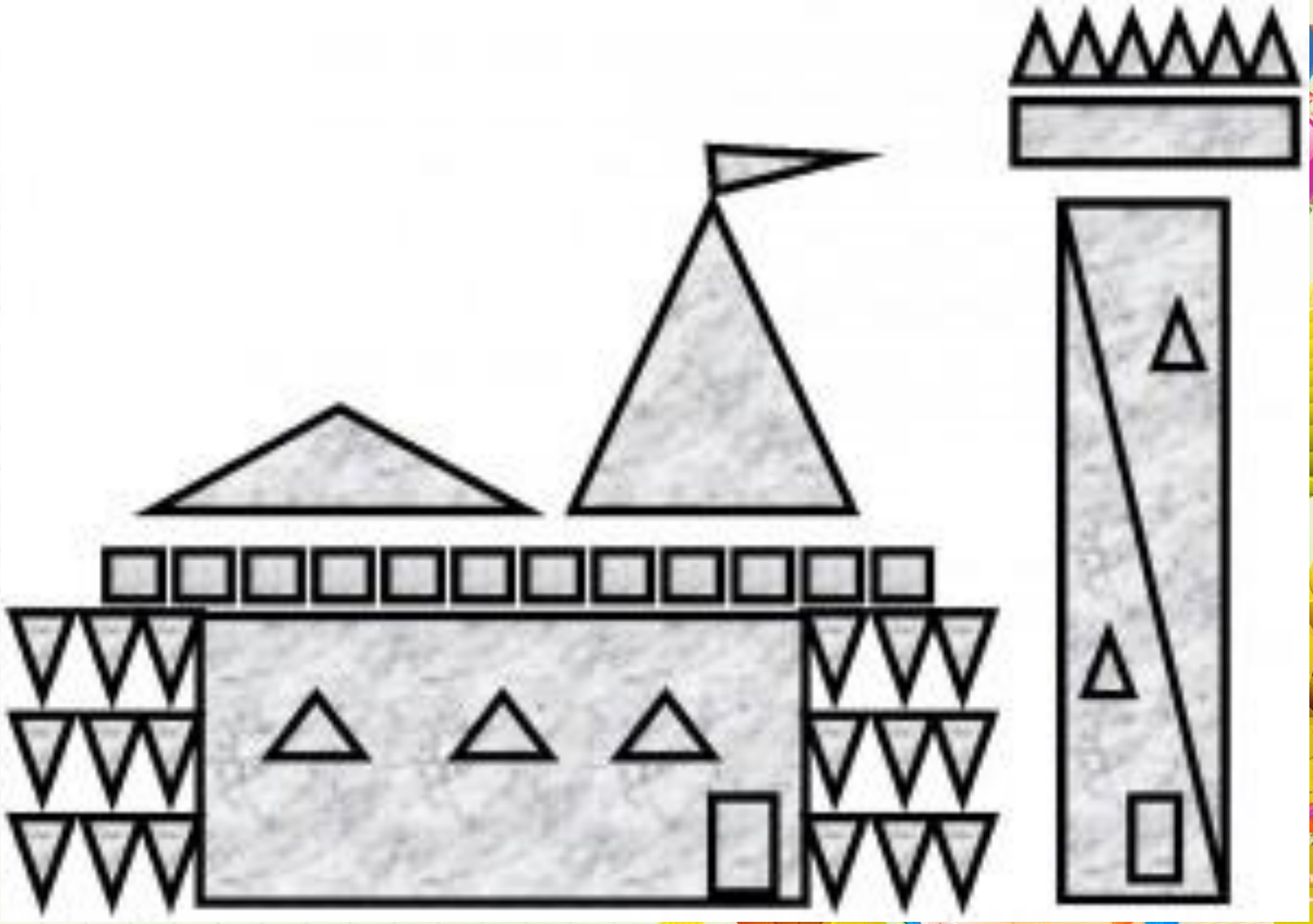

Треугольник

Лесенка успеха

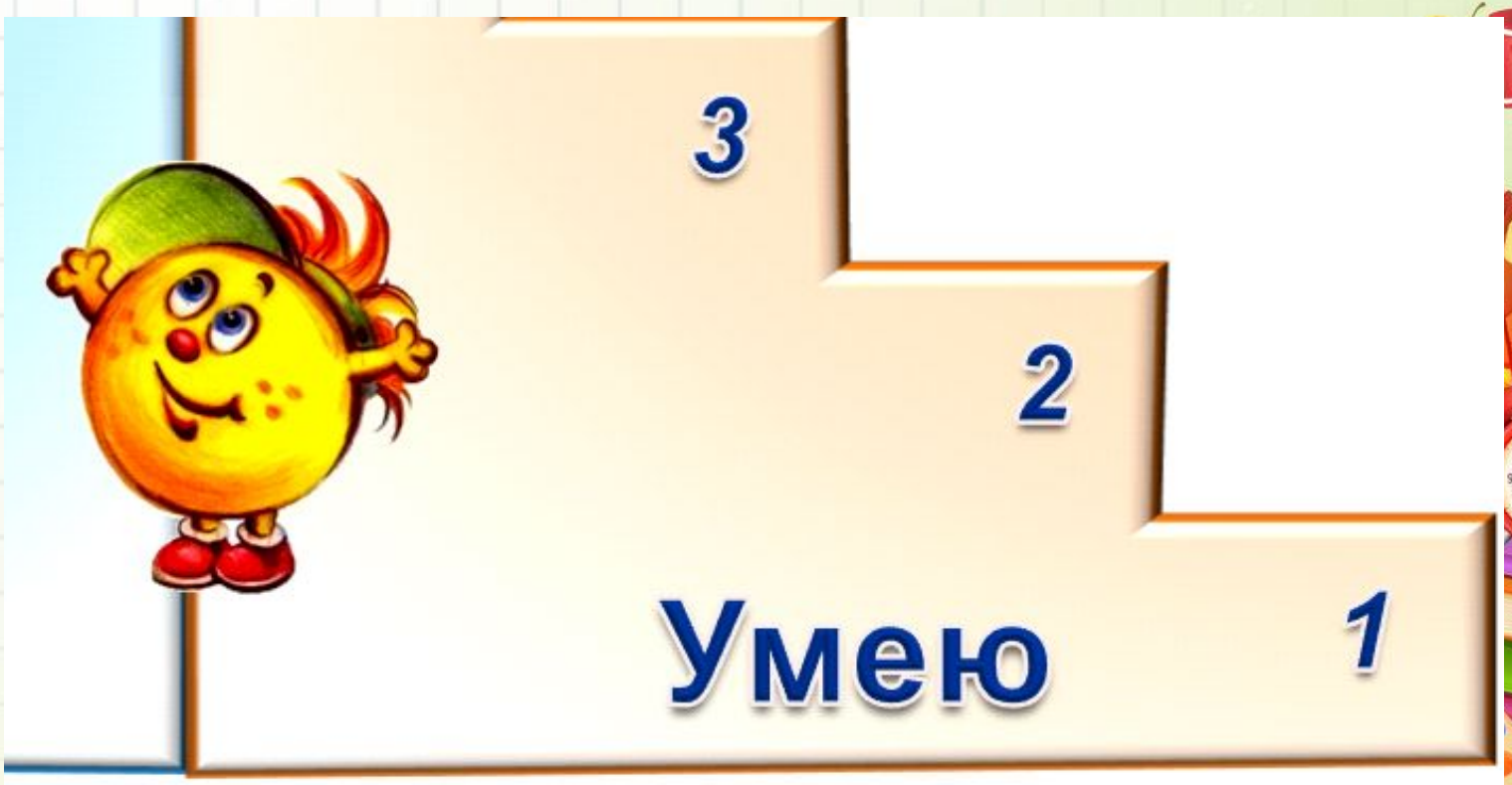