МАТЕМАТИКА
1 КЛАСС

Тема: «Задача»

ГБОУ Прогимназия № 1752
учитель начальных классов
Ушакова Наталия Игоревна

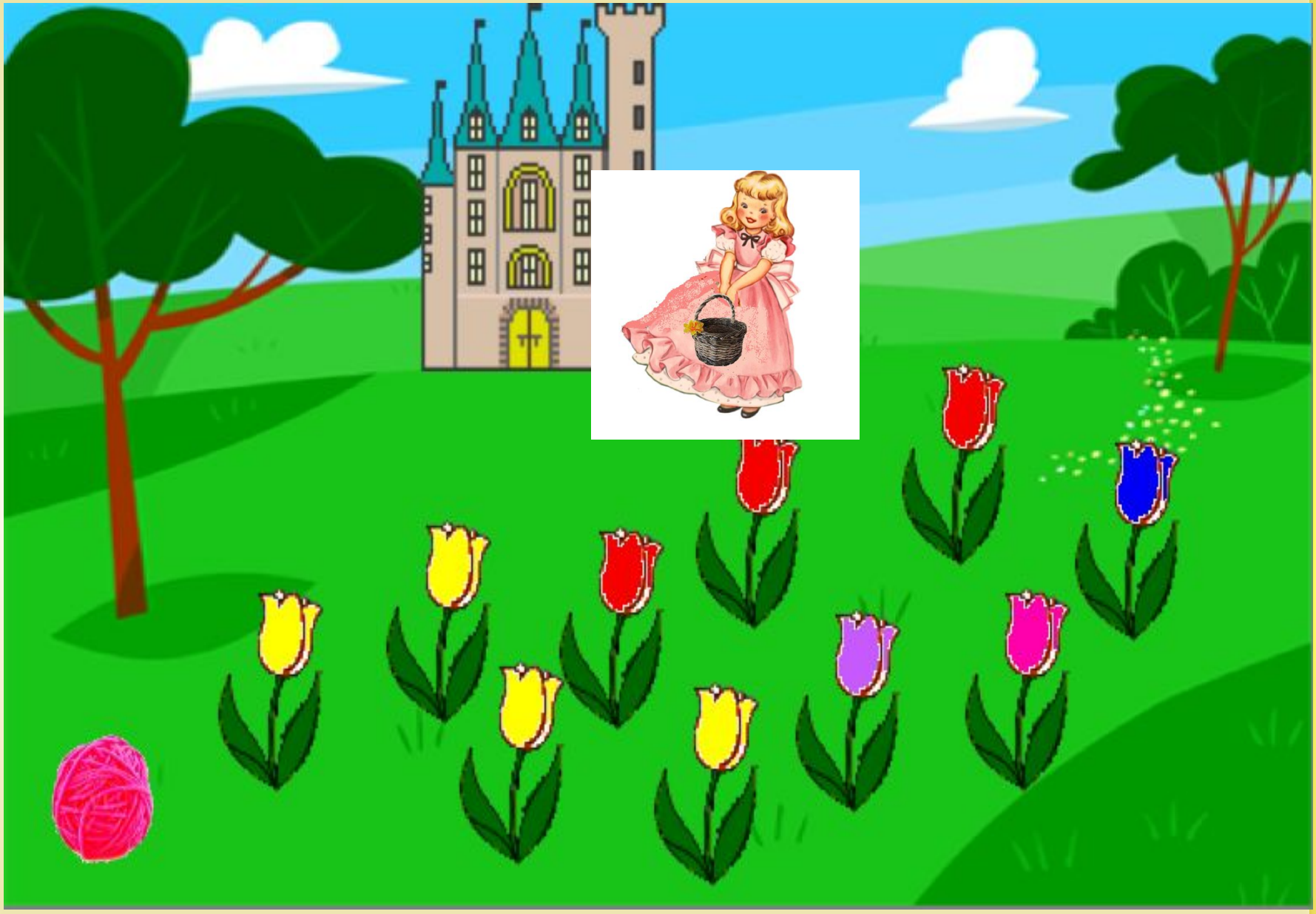

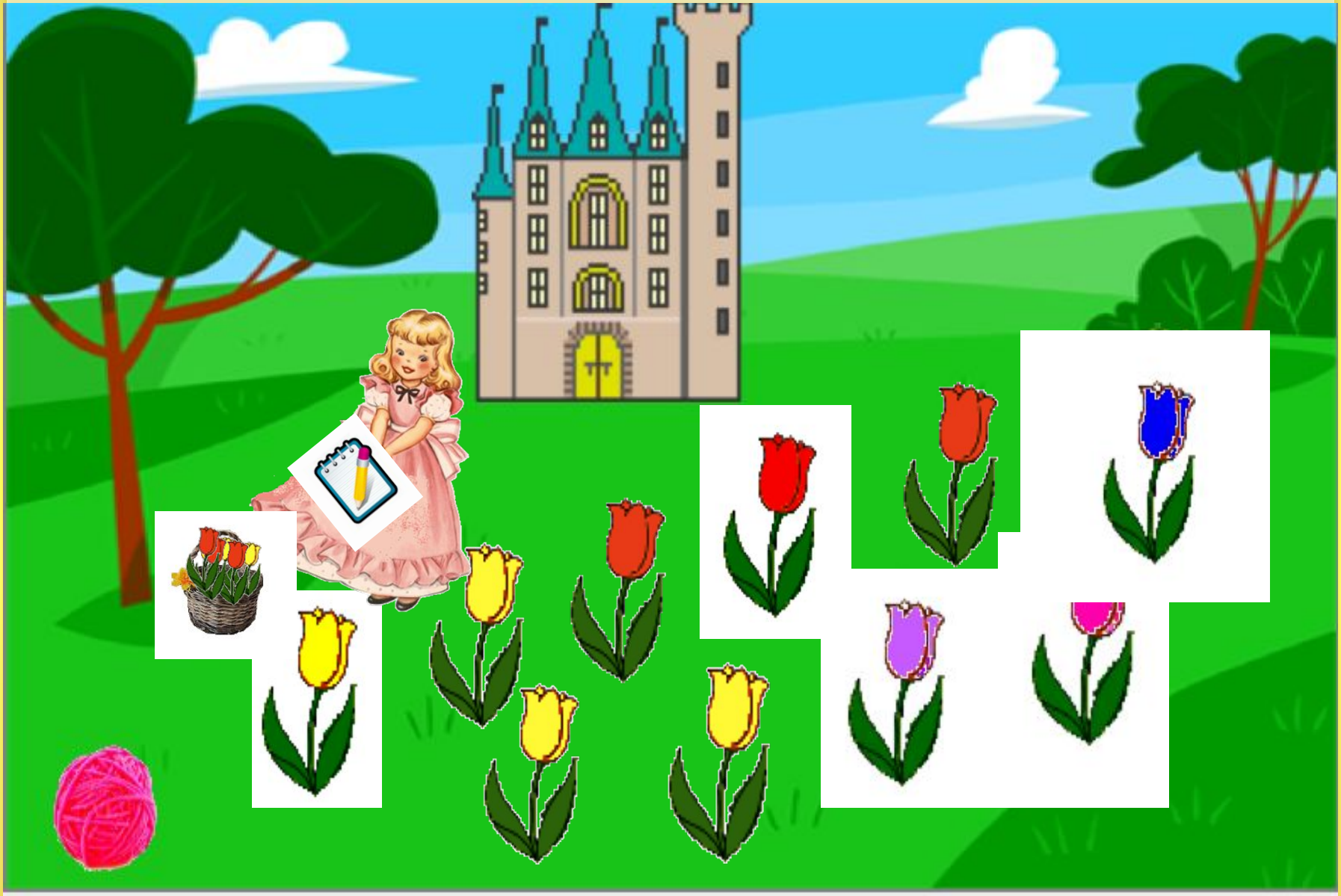

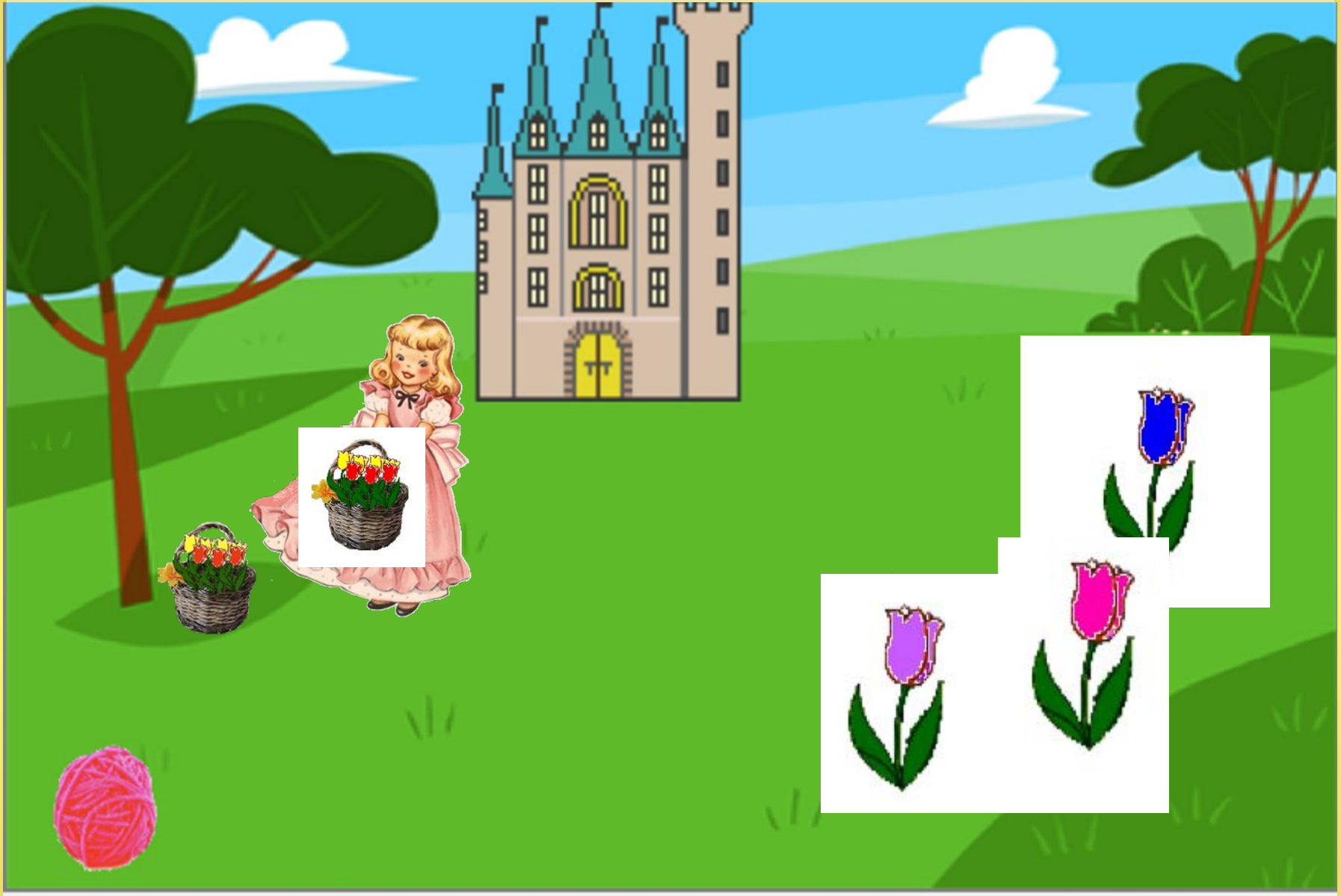

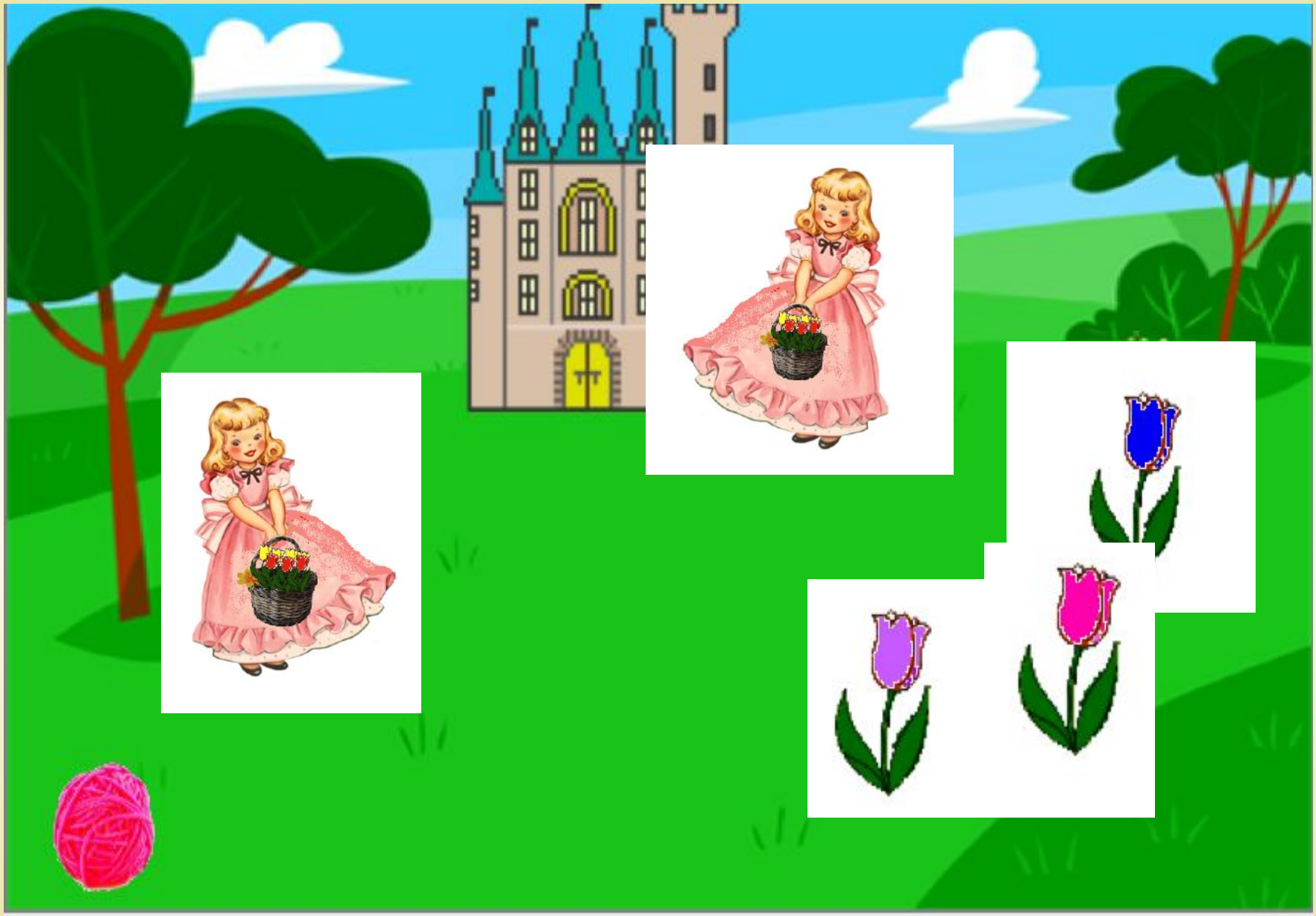

Задача.

3 4 ?

Условие Вопрос

3+4 = 7

Решение Ответ

Задача

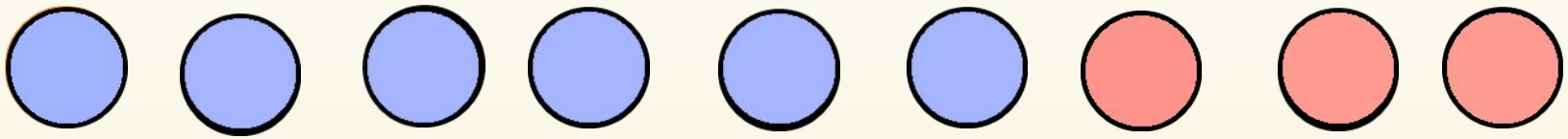

В коробке лежат 6 синих карандашей и 3 красных карандаша.
Сколько всего карандашей в коробке?

Задача

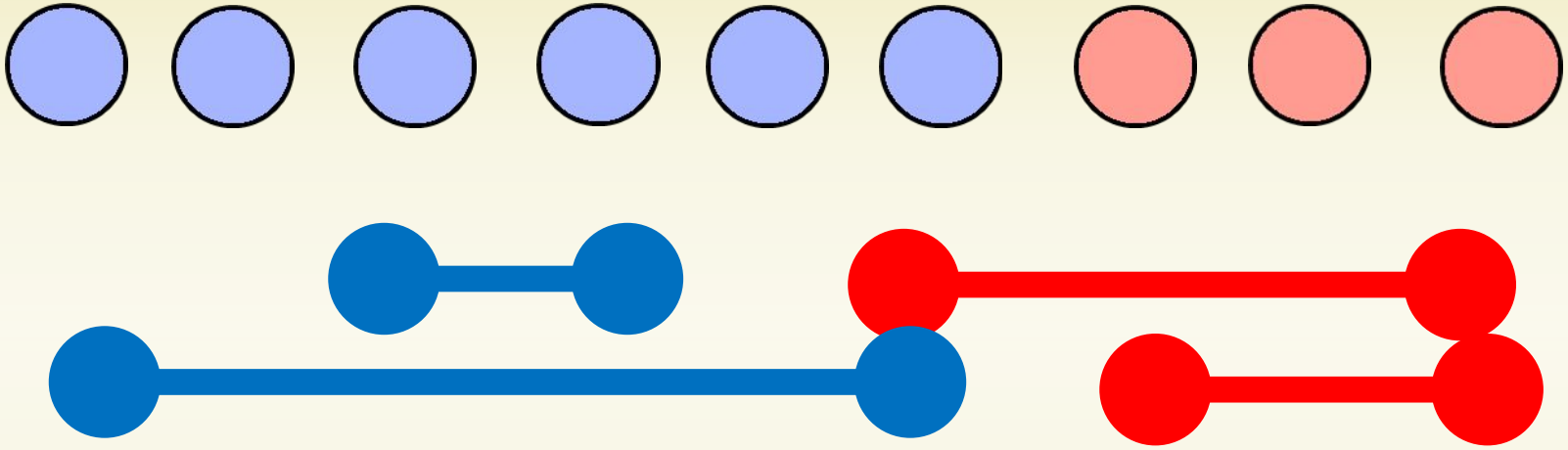

Задача

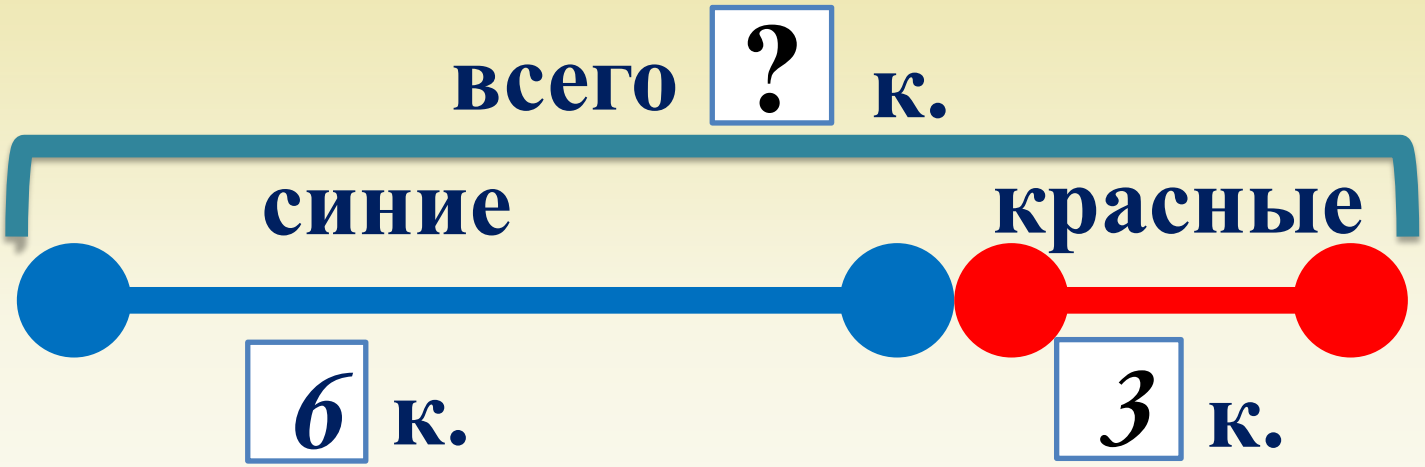

Решение:

6	+	3	=	9	(	к.	)

Ответ: 9 карандашей.

Задача

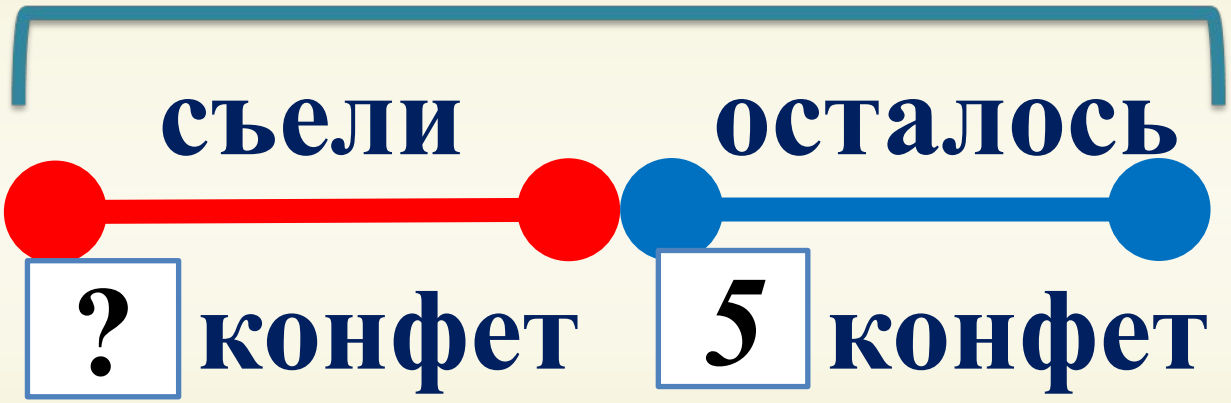

было 10 конфет

МОЛОДЦЫ!

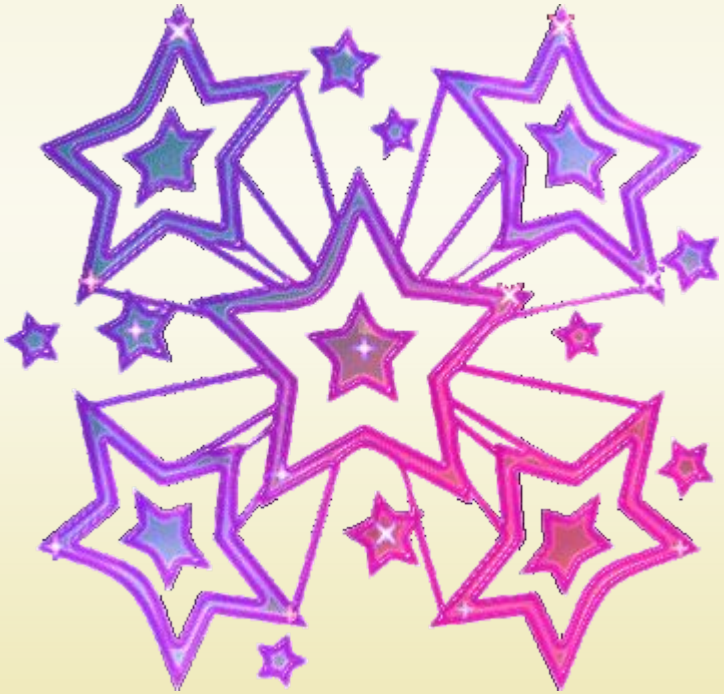