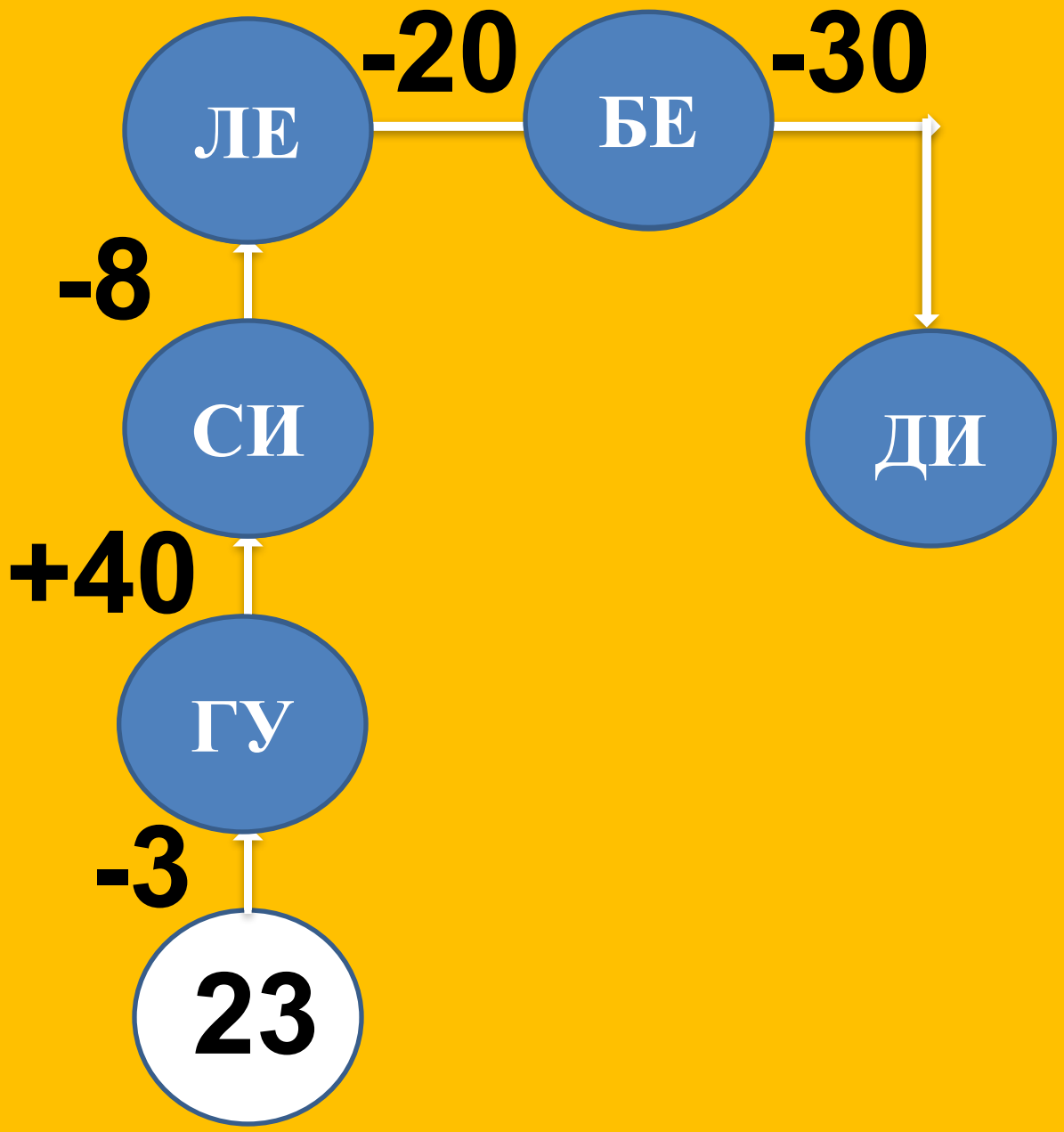
ЛЕ
-20
БЕ
-30
-8
СИ
ДИ
+40
ГУ
-3
23

Помните, гуси-лебеди унесли братца…

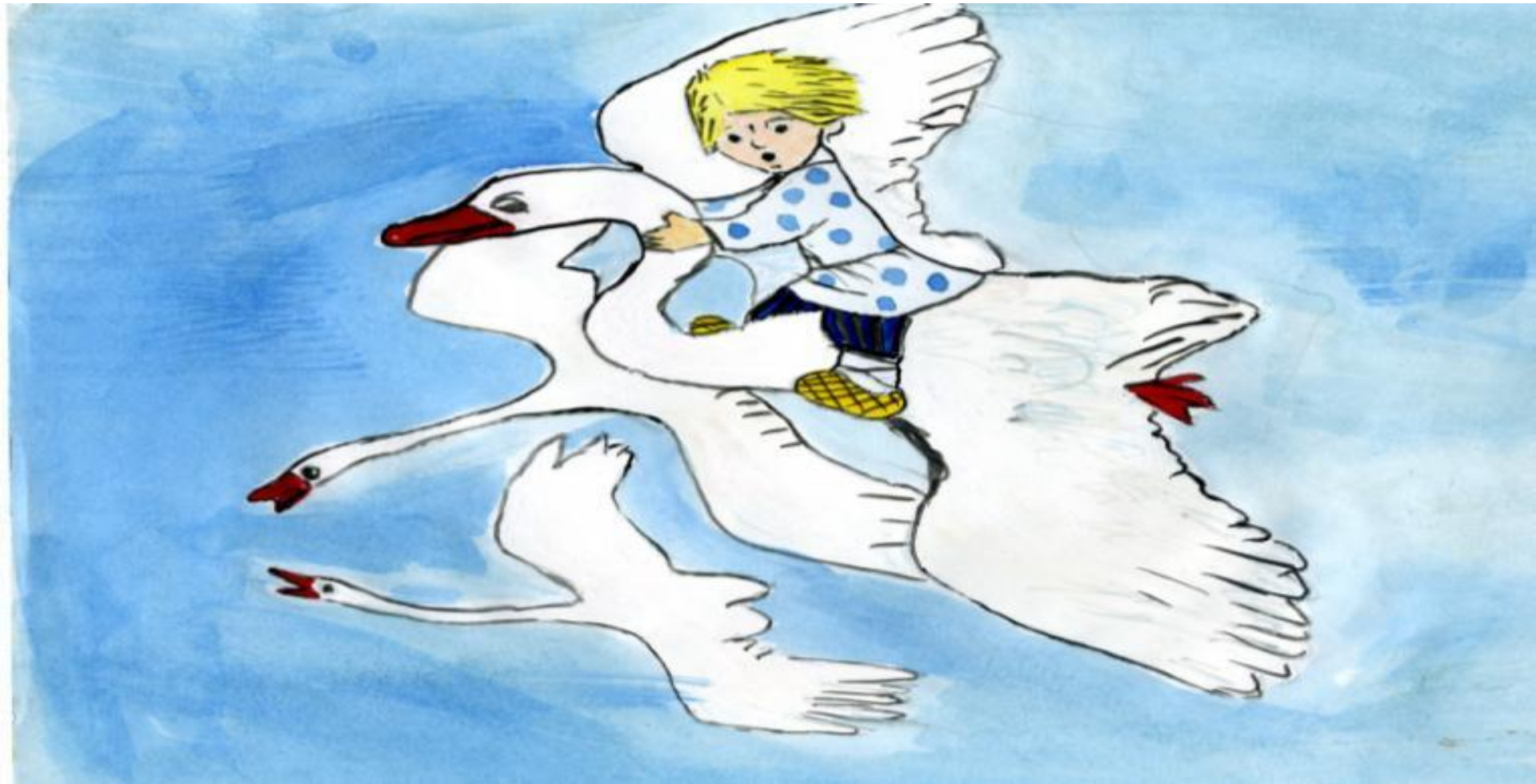

Побежала девочка искать его…

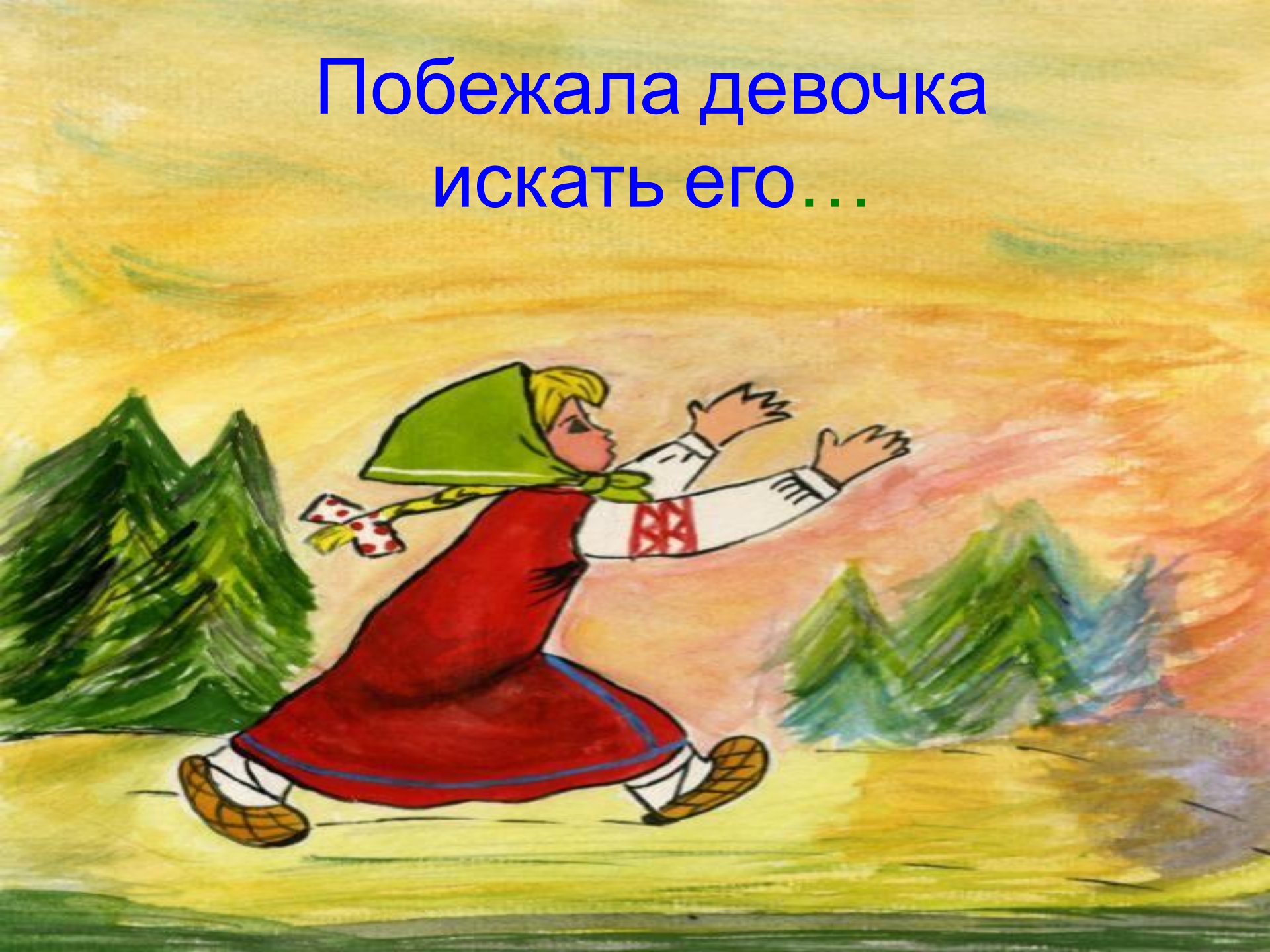

Задание №1

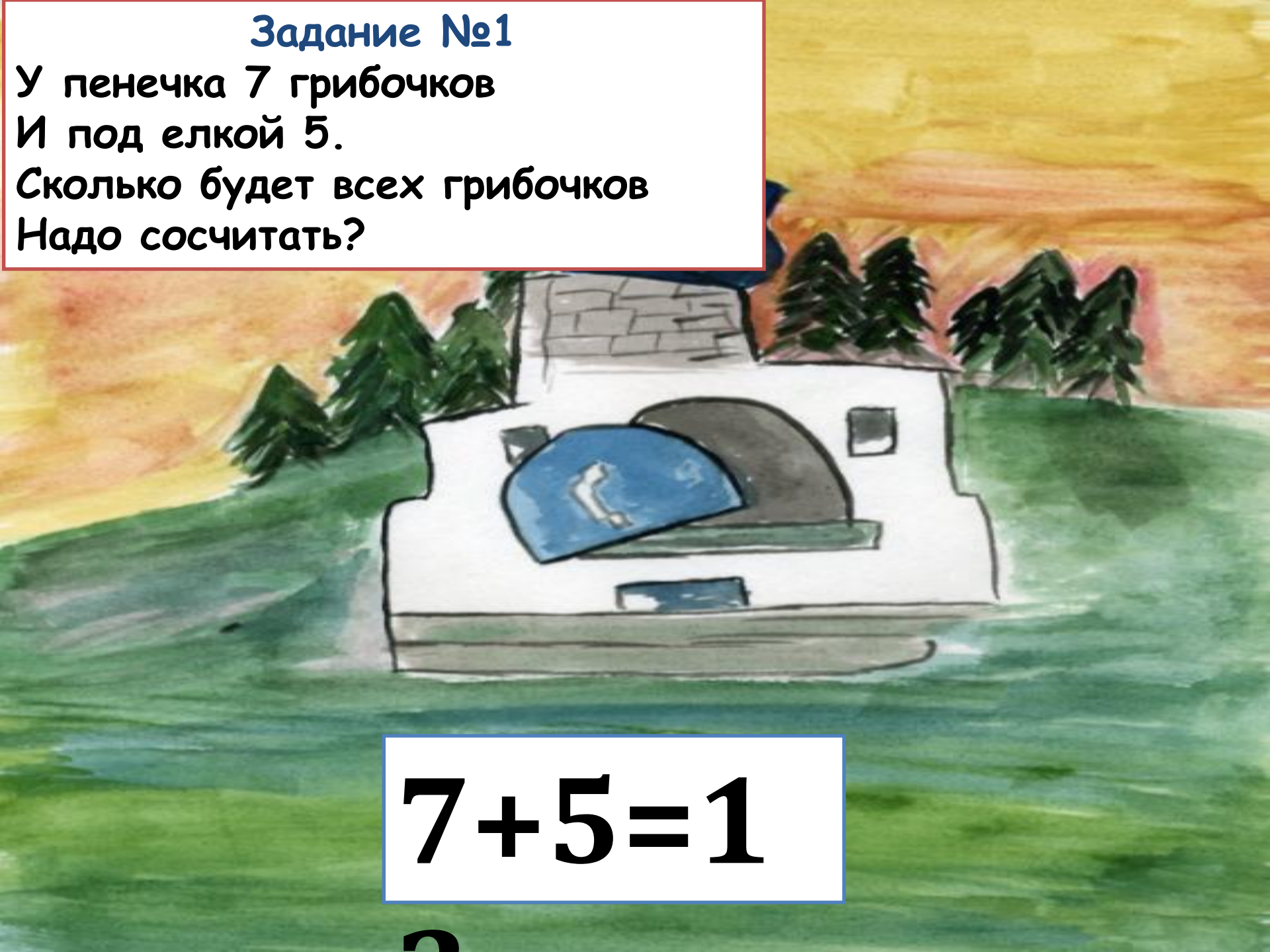

У пенечка 7 грибочков
И под елкой 5.
Сколько будет всех грибочков
Надо сосчитать?

7+5=1

2

Задание №2

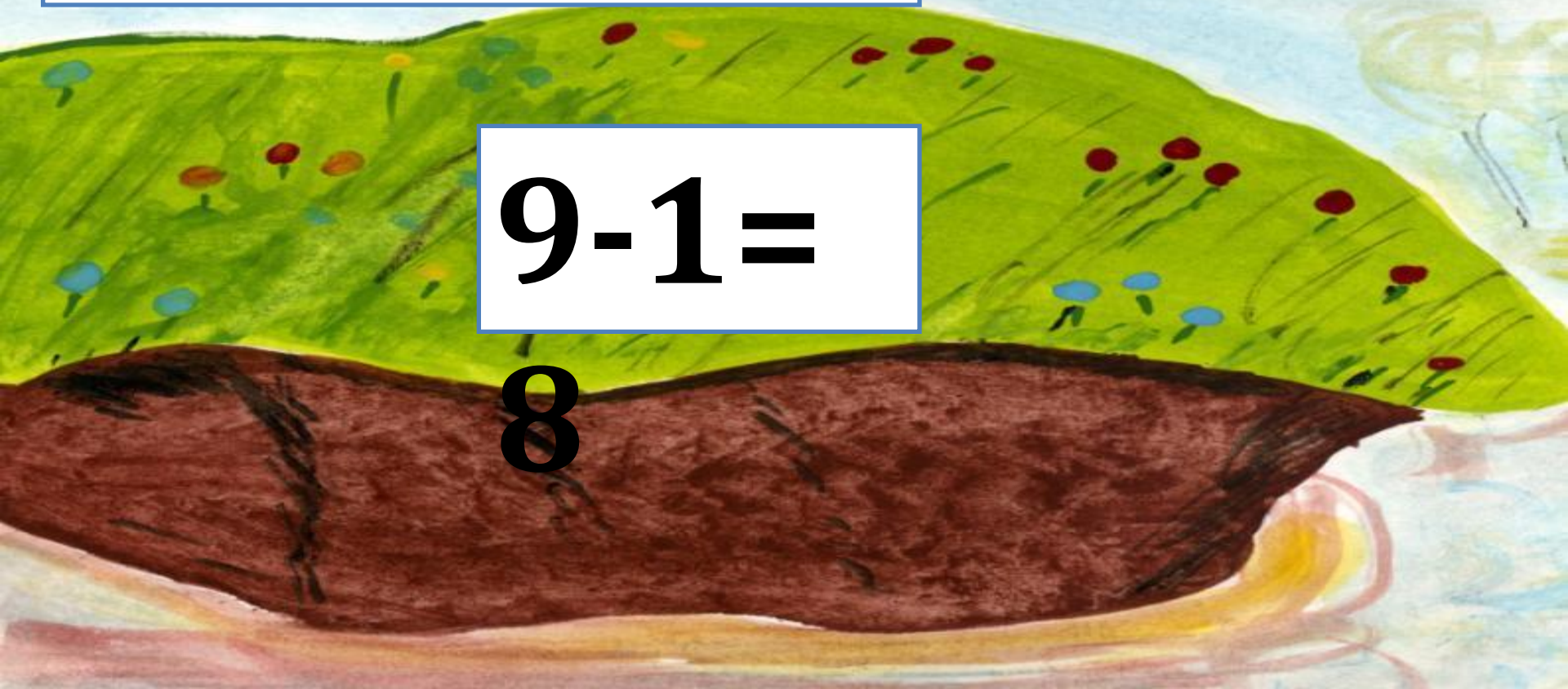

Саша с Колей рыб удили
9 рыбок наловили.
Котик к рыбкам подобрался –
1 схватил он и умчался.
Сосчитайте-ка, скорей,
Сколько осталось рыб у друзей?

9-1=

8

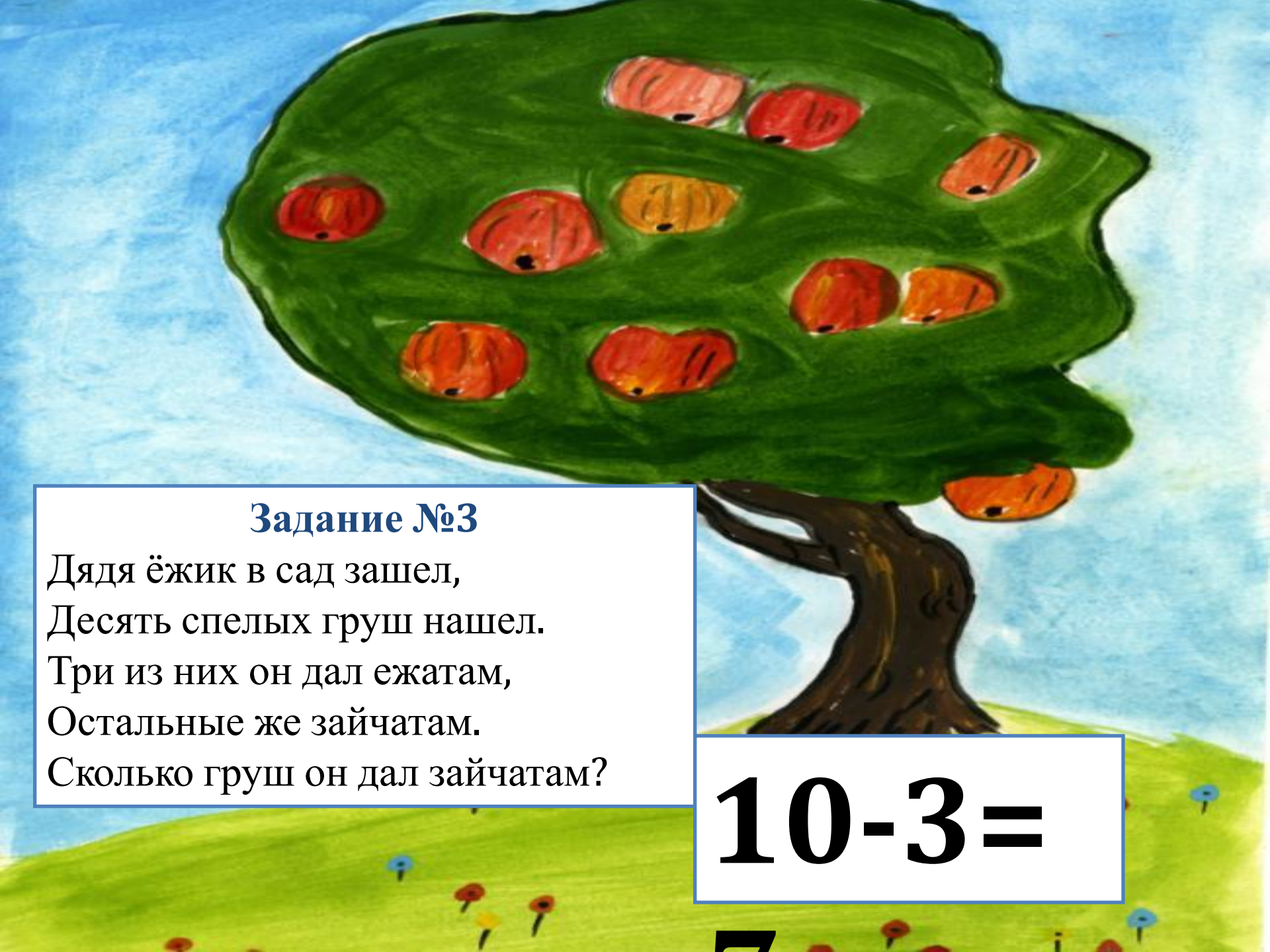

Задание №3

Дядя ёжик в сад зашел,
Десять спелых груш нашел.
Три из них он дал ежатам,
Остальные же зайчатам.
Сколько груш он дал зайчатам?

10-3=

7

СХЕМА- ЛЕСЕНКА УСПЕХА

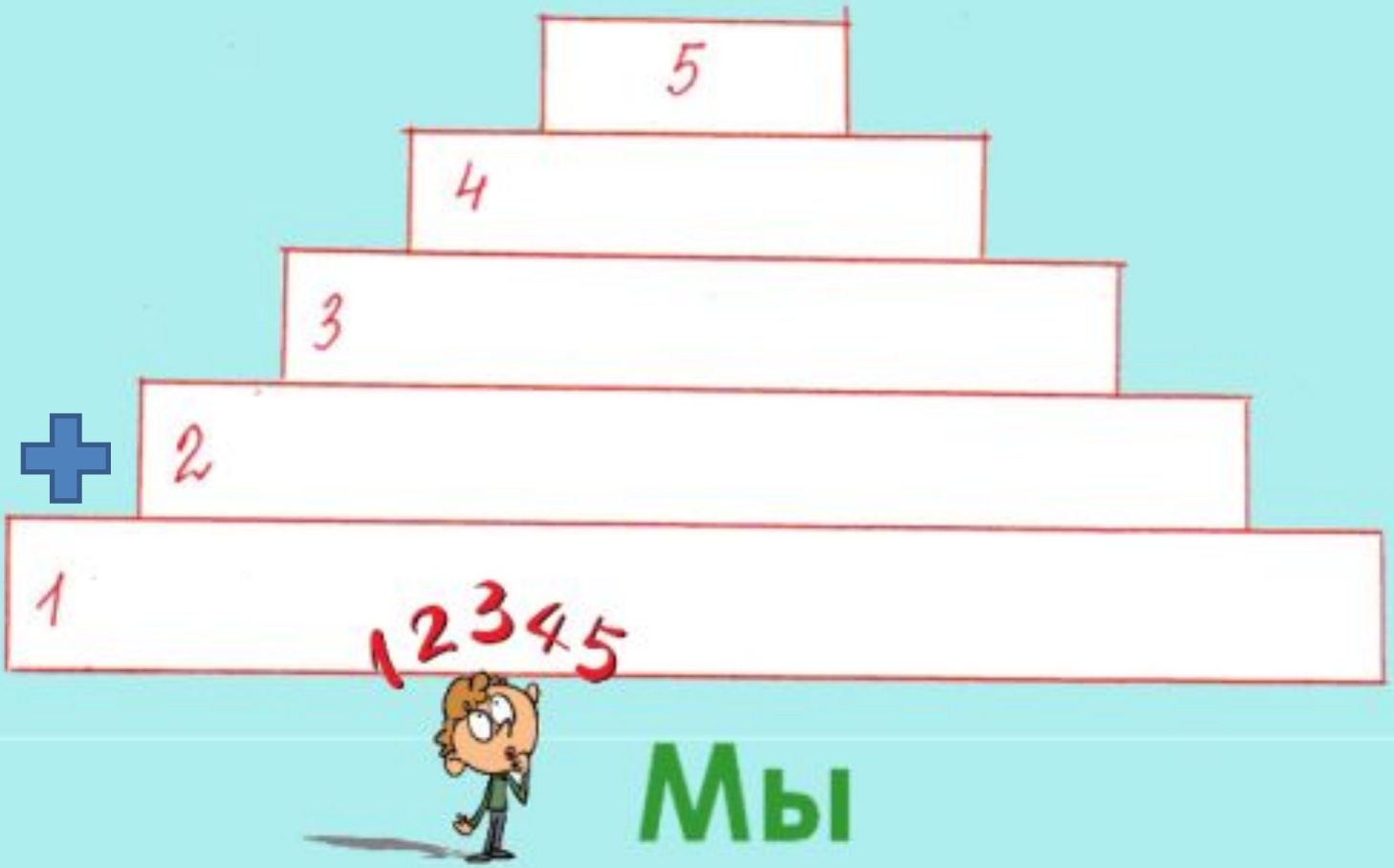

Тема: Решение текстовых задач арифметическим способом

1. **ЗАКРЕПЛЯТЬ УМЕНИЕ РЕШАТЬ ПРОСТЫЕ И СОСТАВНЫЕ ЗАДАЧИ**
2. **Развивать познавательный интерес и мыслительную активность**
3. **Развивать вычислительные навыки**

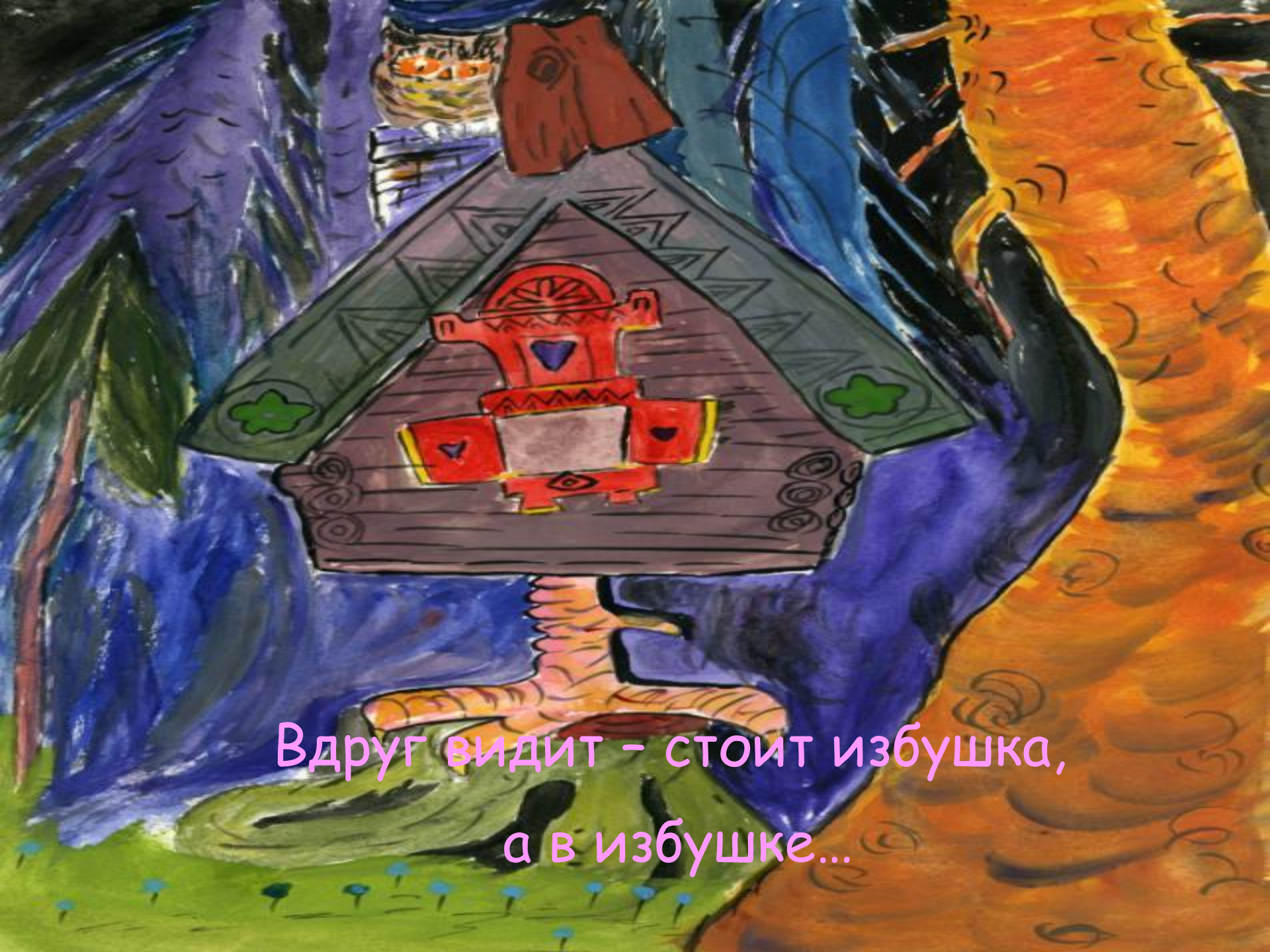

Вдруг видит – стоит избушка,

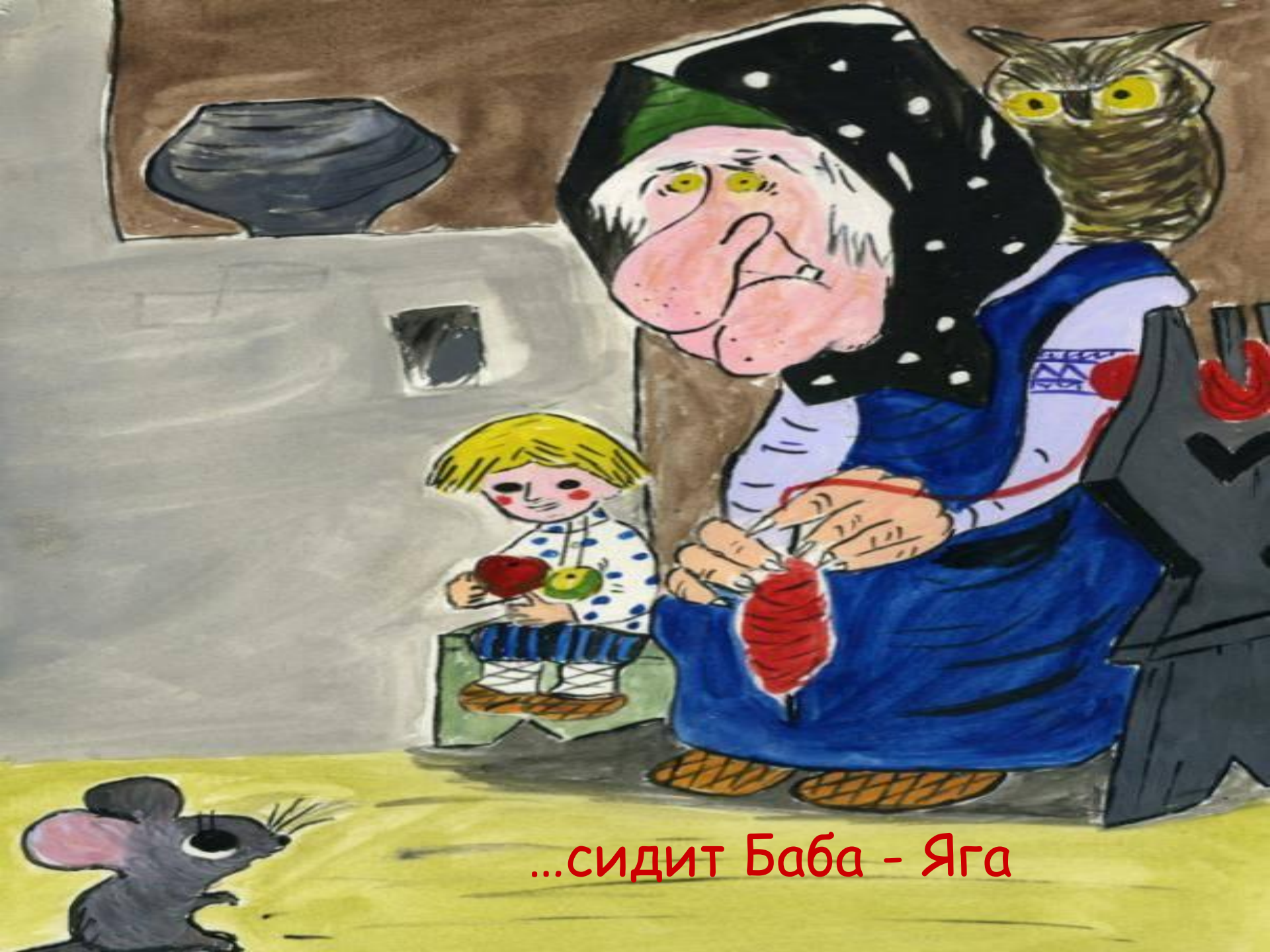

а в избушке…

…сидит Баба - Яга

Учебник стр.65

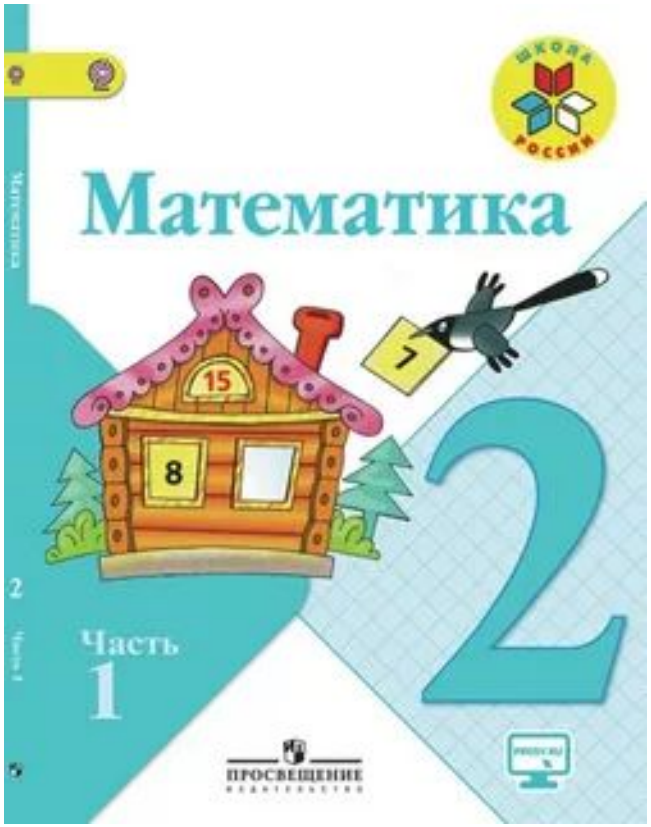

1 д.- 20 м.

2 д.- ?, на 8 м. больше

?

Решение.

1)20 + 8 = 28 (м.)- прошла 2 д;

2)20 + 28 = 48 (м.)

Ответ: длина дорожки 48 метров

СХЕМА- ЛЕСЕНКА УСПЕХА

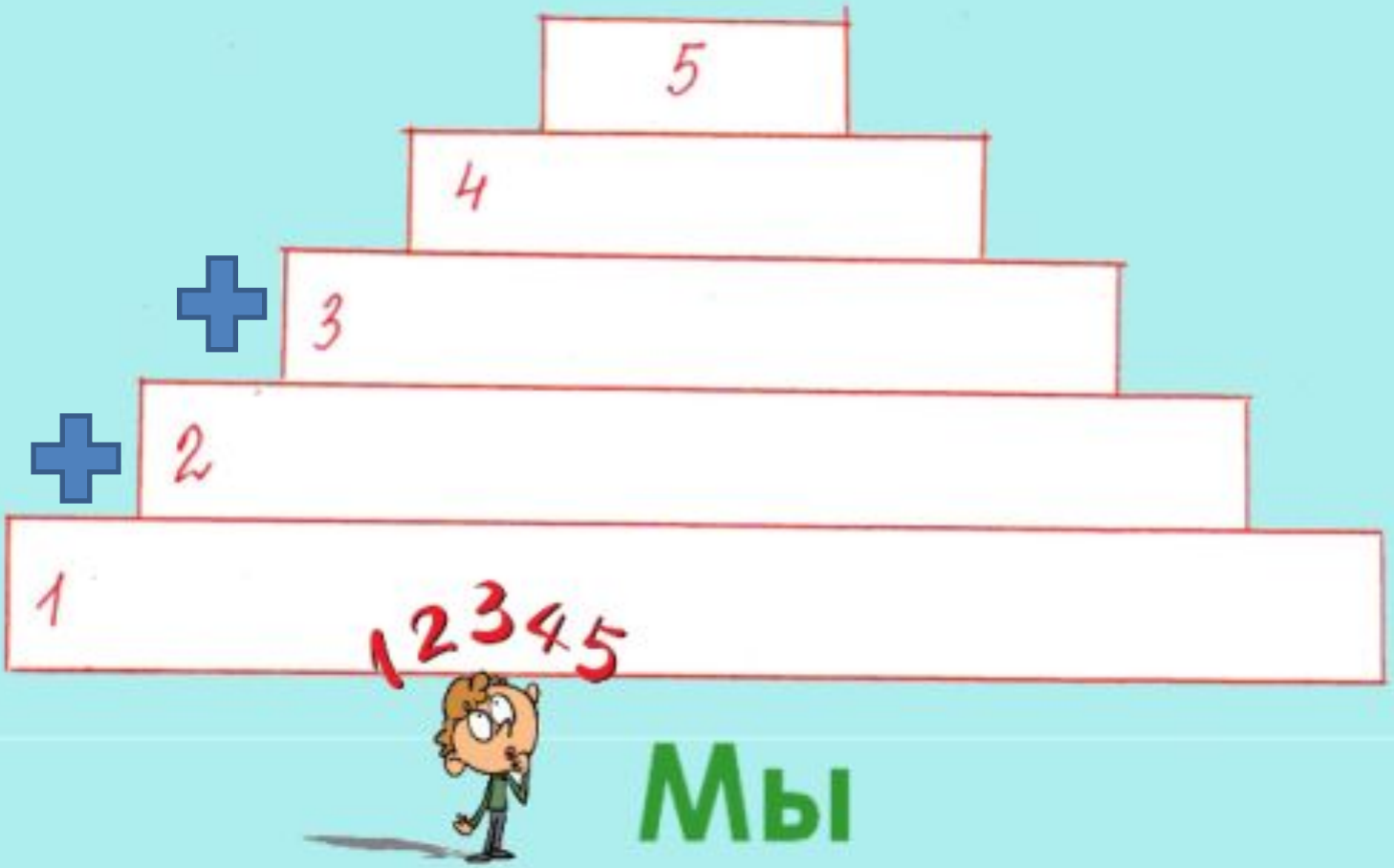

Физминутка

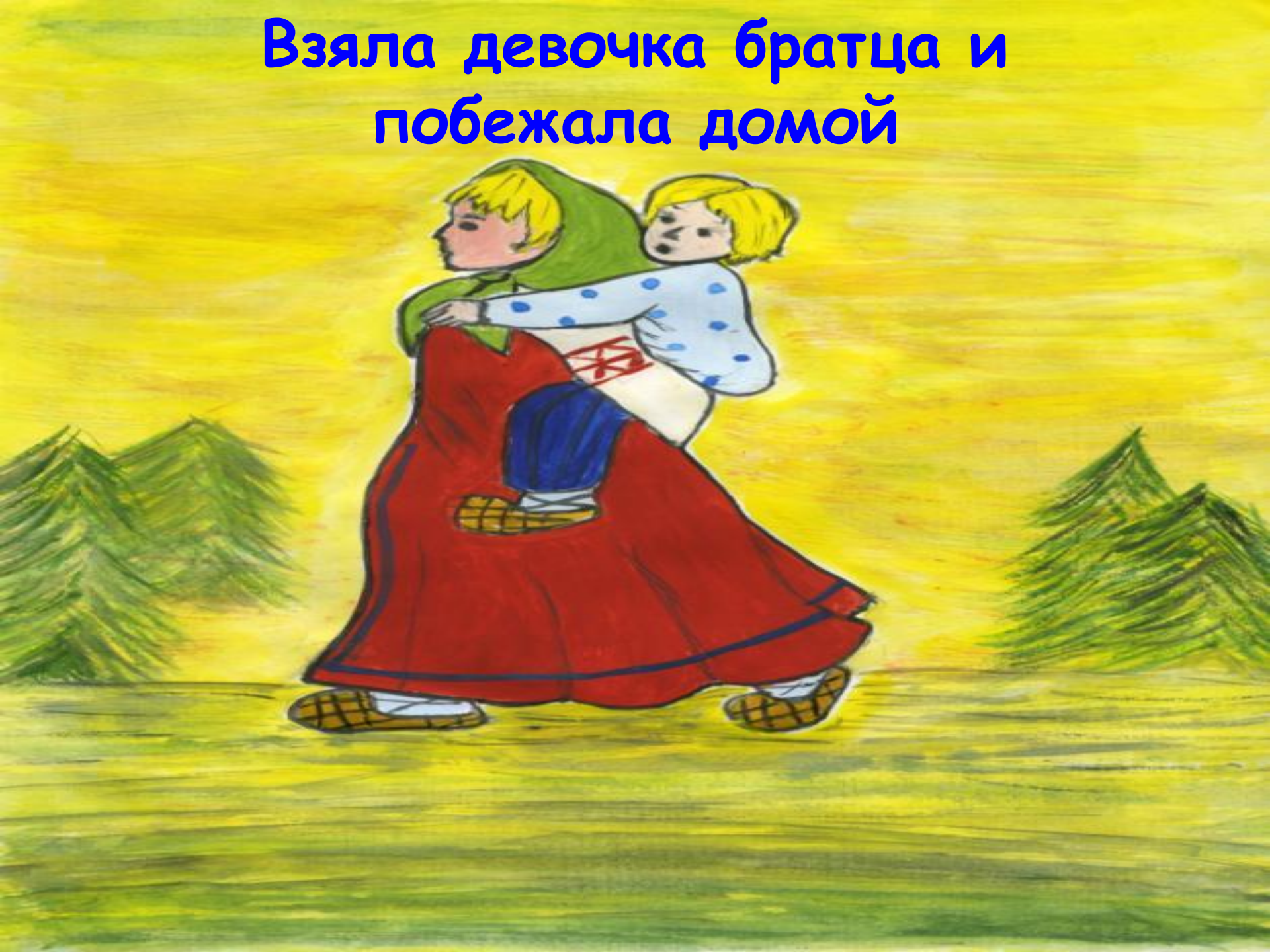

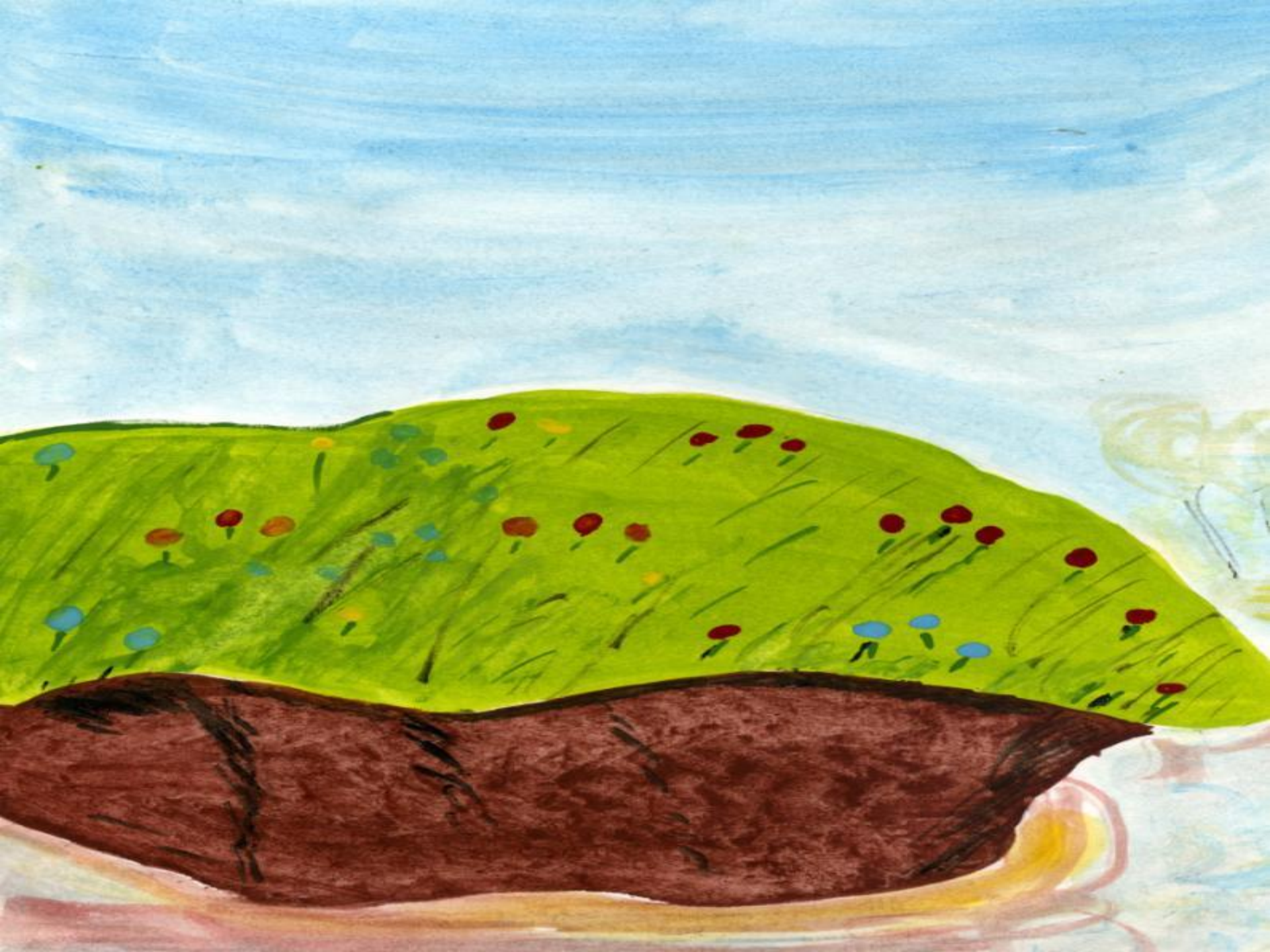

Взяла девочка братца и побежала домой

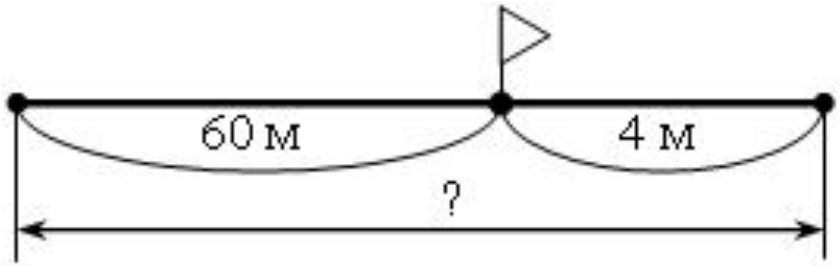
60 м
4 м
?

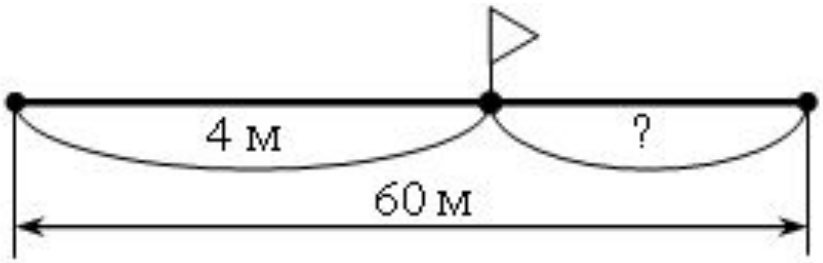
4 м
?
60 м

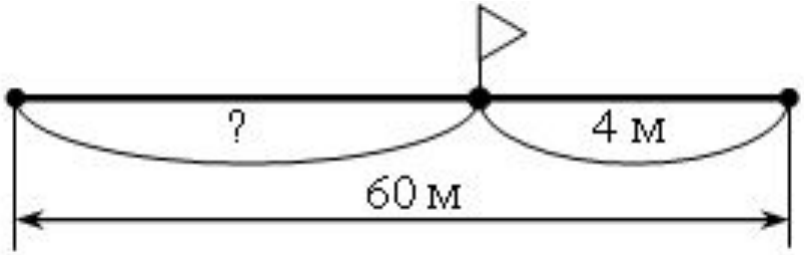
?
4 м
60 м

СХЕМА- ЛЕСЕНКА УСПЕХА

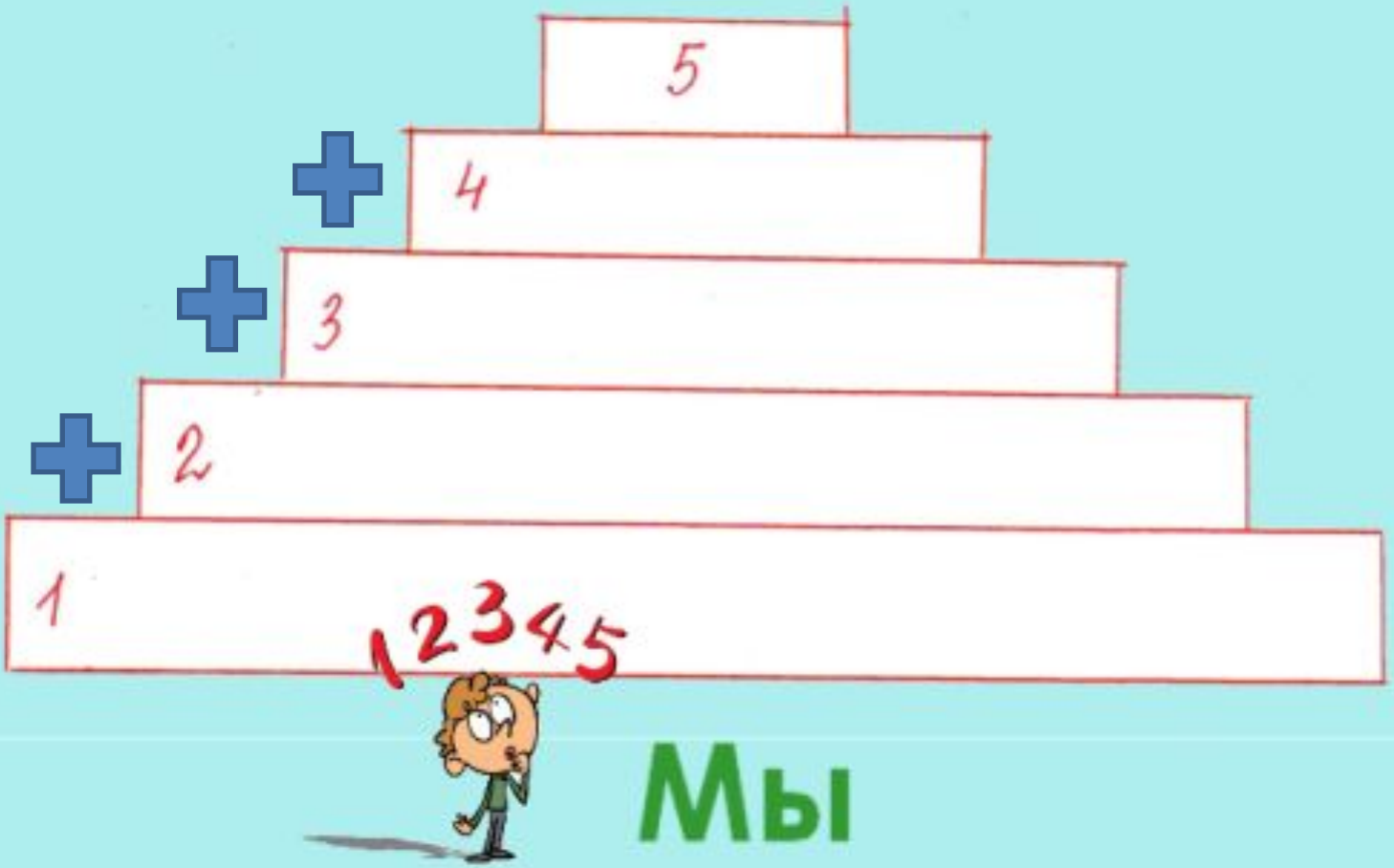

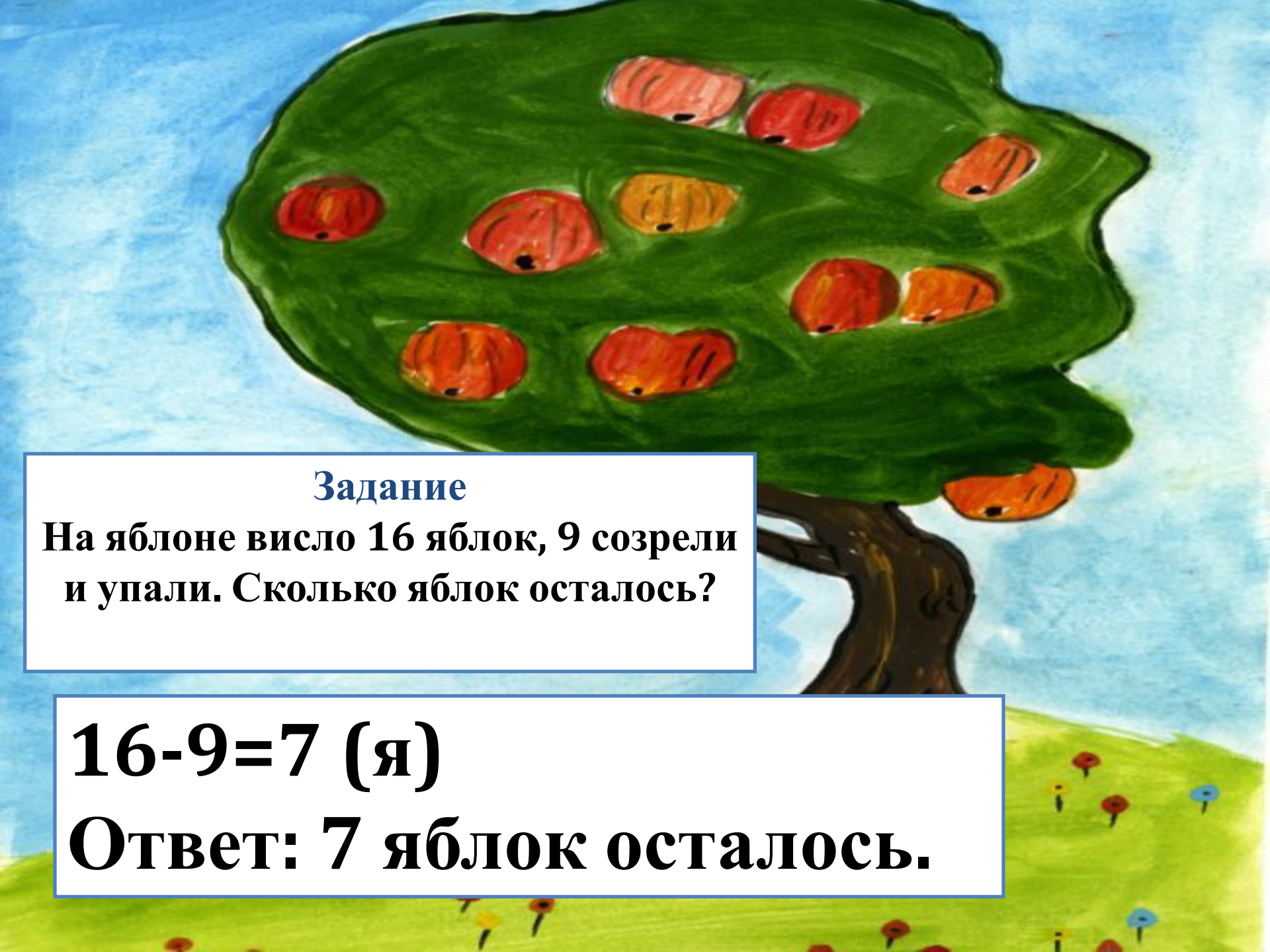

Задание

На яблоне висло 16 яблок, 9 созрели и упали. Сколько яблок осталось?

16-9=7 (я)

Ответ: 7 яблок осталось.

СХЕМА- ЛЕСЕНКА УСПЕХА

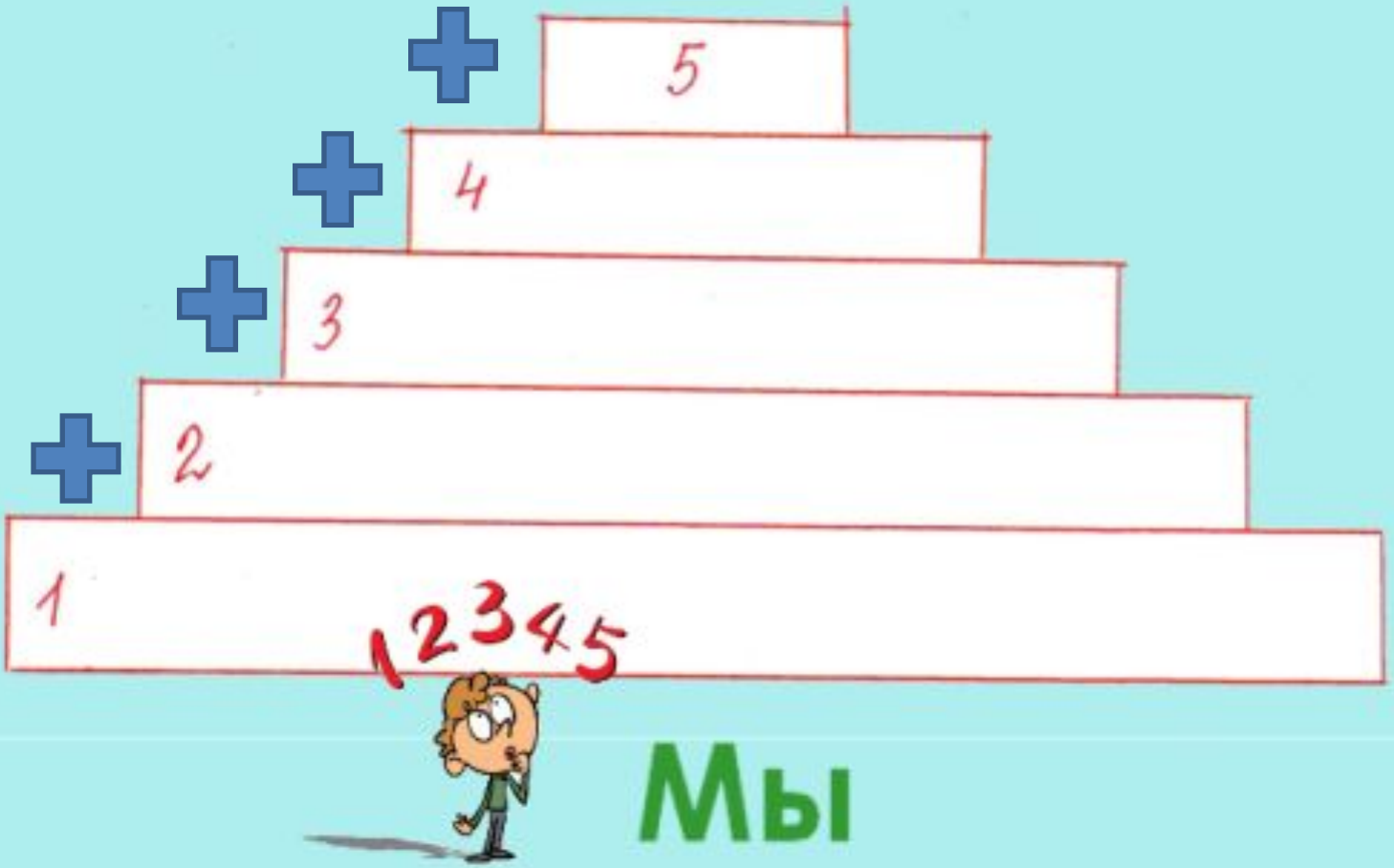

$20 + 36 - 40 =$ **16**

$40 + 50 - 67 =$ **23**

$75 + 25 - 9 =$ **91**

$83 + 17 - 5 =$ **95**

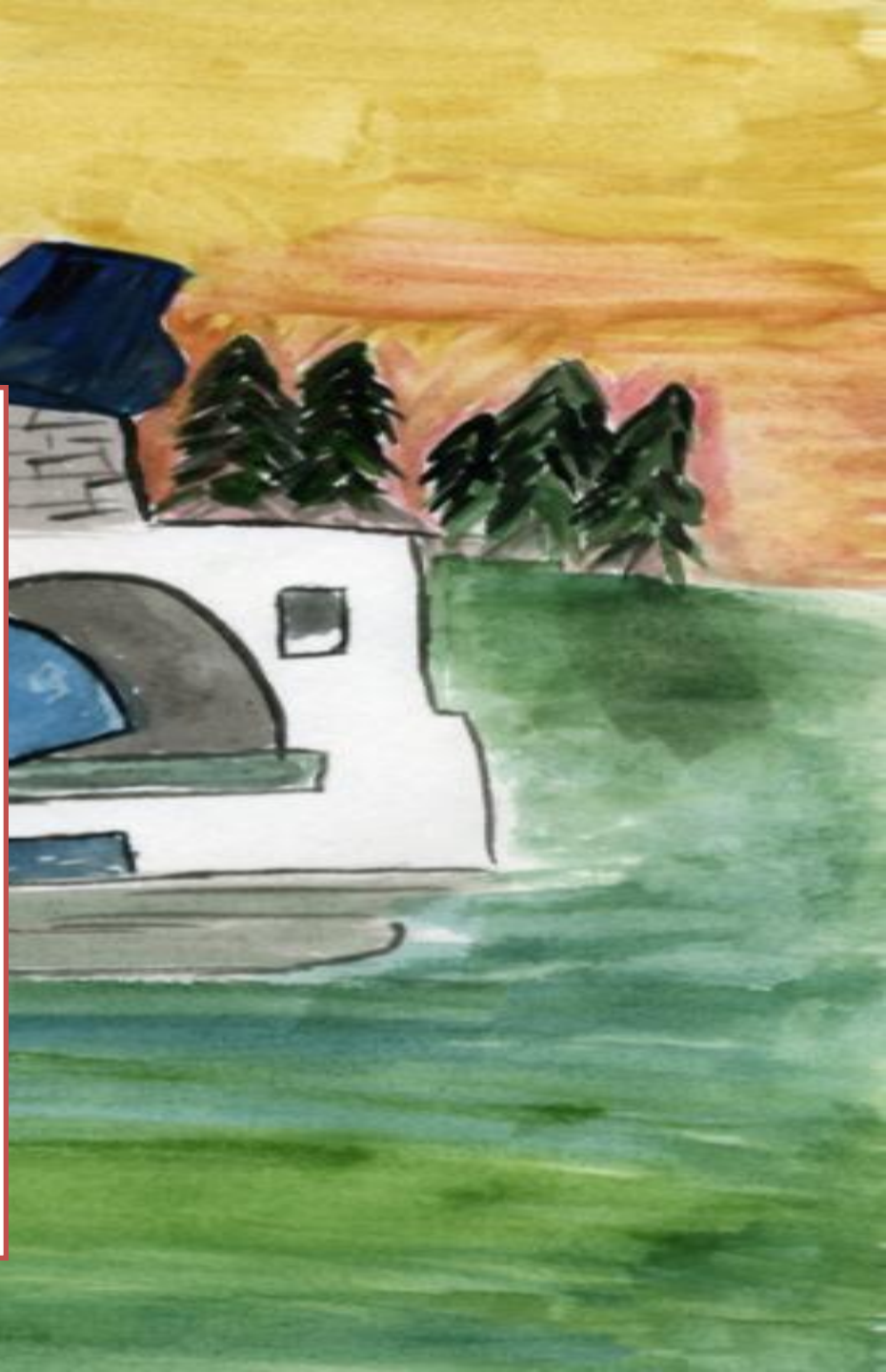

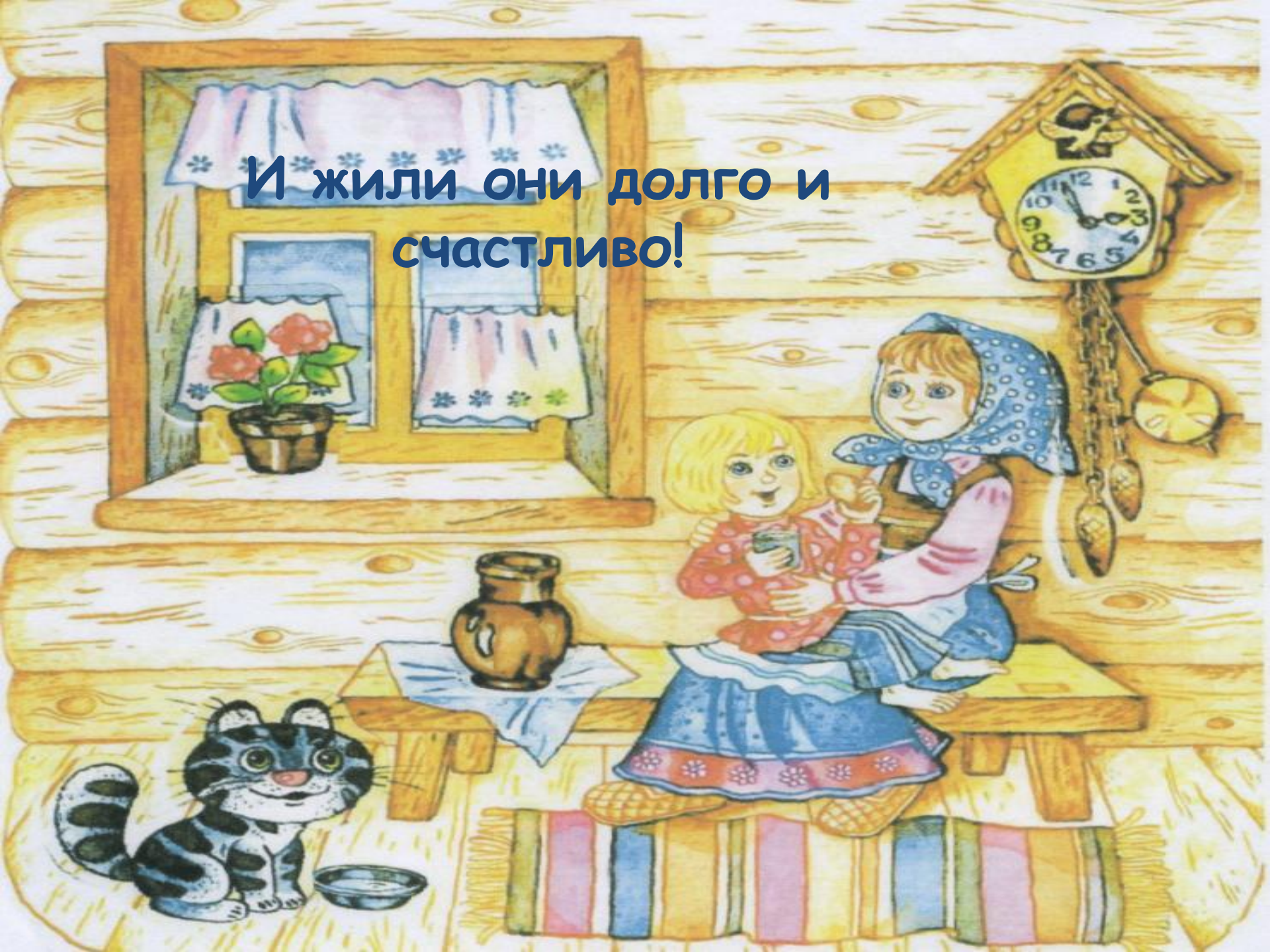
И жили они долго и
счастливо!

СХЕМА- ЛЕСЕНКА УСПЕХА

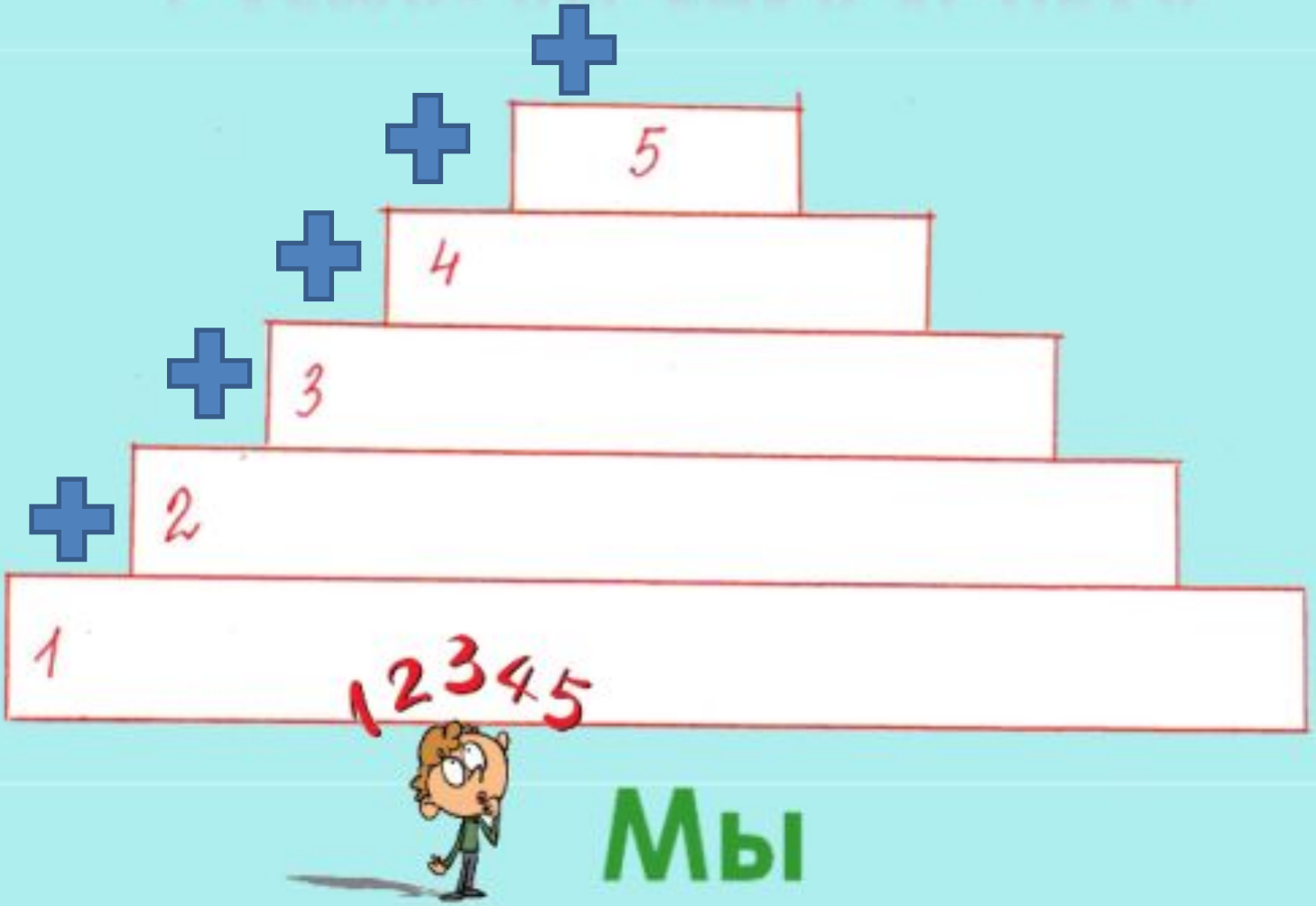

Тема: Решение текстовых задач арифметическим способом

1. **ЗАКРЕПЛЯТЬ УМЕНИЕ РЕШАТЬ ПРОСТЫЕ И СОСТАВНЫЕ ЗАДАЧИ**
2. **Развивать познавательный интерес и мыслительную активность**
3. **Развивать вычислительные навыки**

СХЕМА- ЛЕСЕНКА УСПЕХА

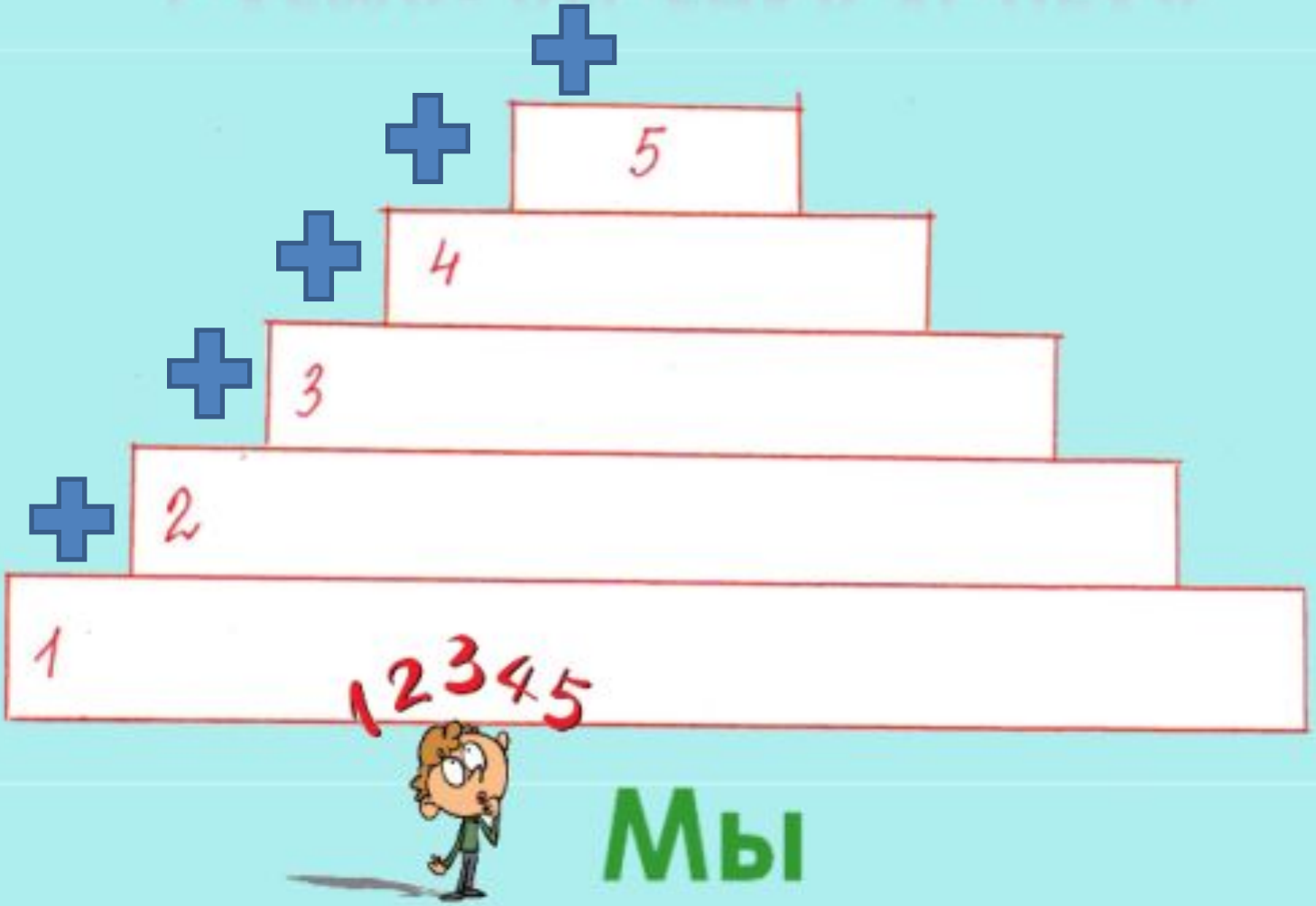

Молодцы! Спасибо за урок!