Занятие по математике

Дополнительное образование
(шестилетки)

Педагог: Максимова А.А.

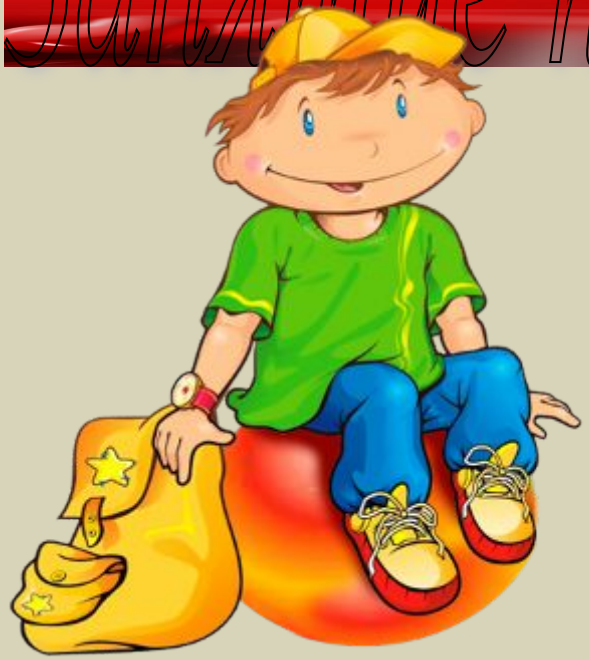

Постройте из геометрических фигур транспорт, на котором вам хотелось бы путешествовать.

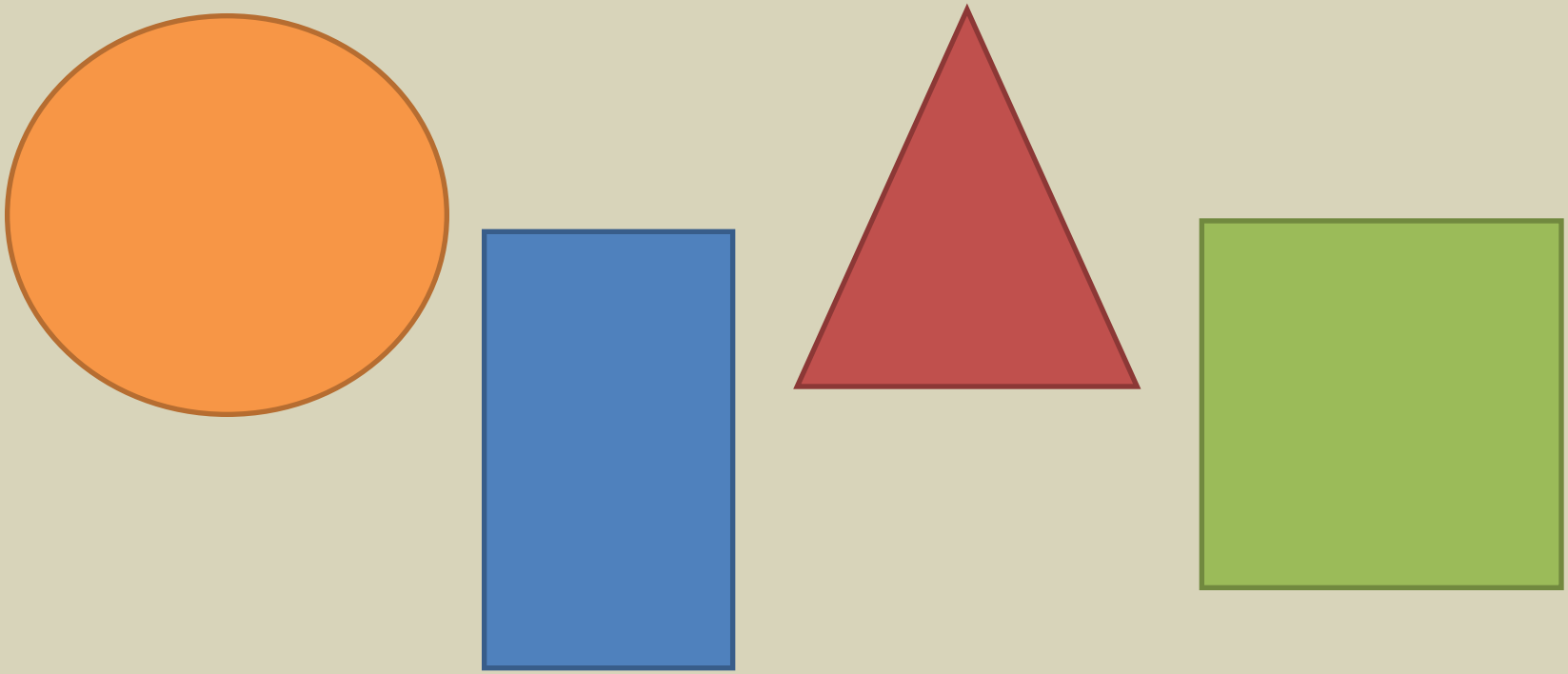

Оцените работу вашей группы

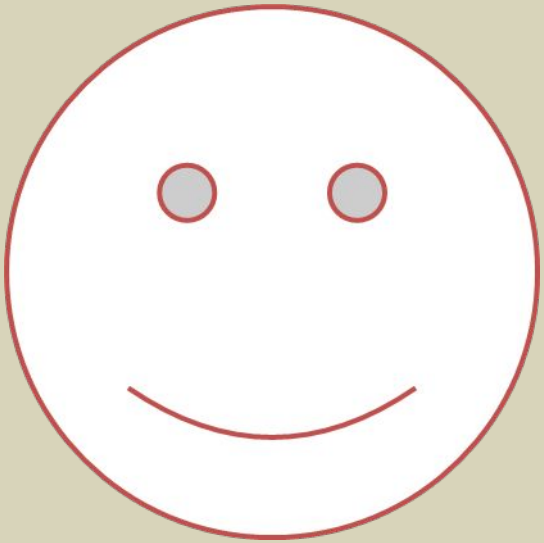

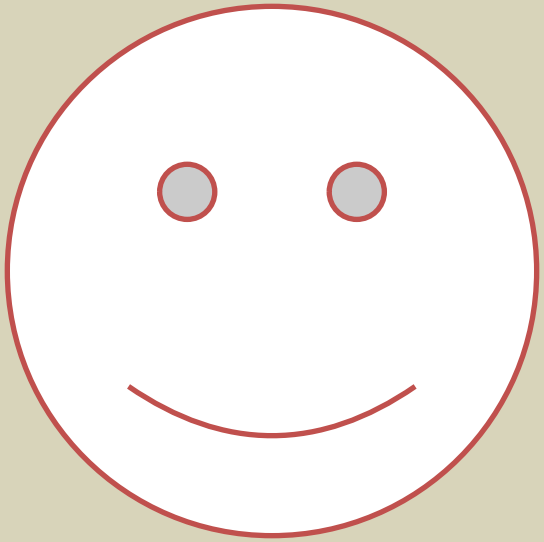

Игра «Да - нет»

Нет

Да

Тираж математического лото.

10			**17**		**8**		**18**		**12**			
		20						**16**			**1**	
5				**14**	**9**					**15**		**6**
		13	**7**				**2**				**19**	
	11			**4**		**3**			**0**			

Взаимопроверка!

10			17		8		18		12			
		20						16			1	
5				14	9					15		6
		13	7				2				19	
	11			4		3			0			

ВЫЧИСЛИ

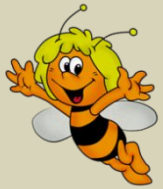

18 - 9=

9 + 4=

13 - 6=

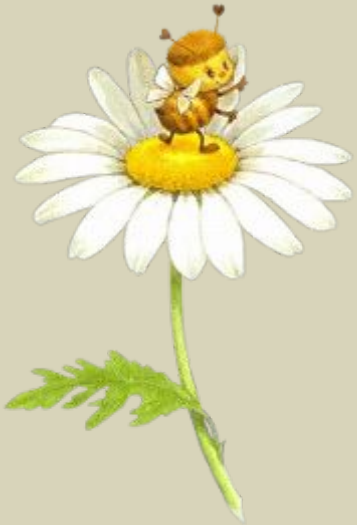

15 - 7=

12 - 7=

4 + 8=

Оцените работу вашей группы

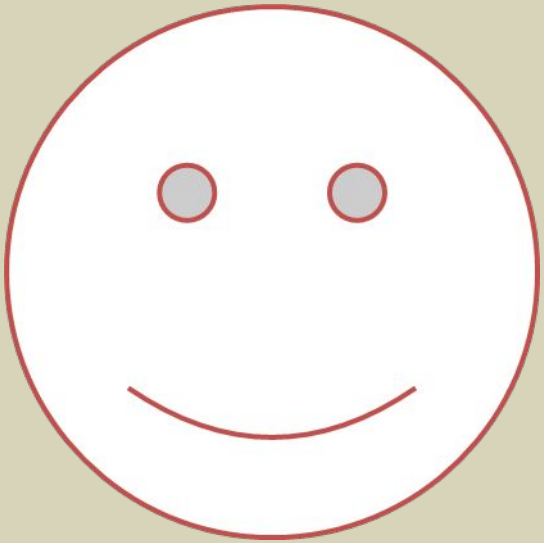

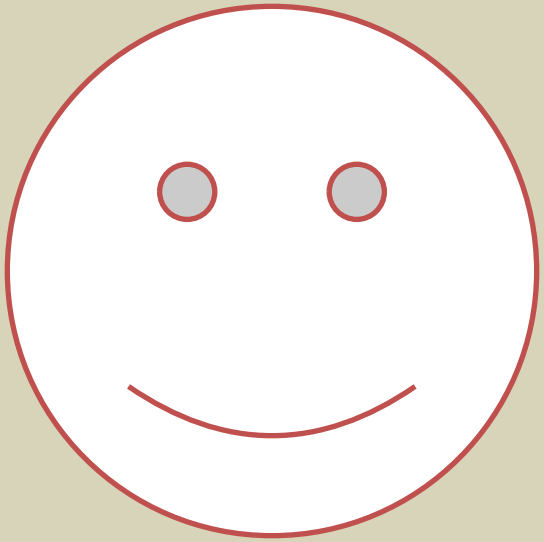

Проверь себя:

1) 7 – 4 = 3 (л.)
2) 7 + 3 = 10 (л.)

Ответ: 10 литров воды в кувшине и в ведре вместе.

Продолжите высказывания:

- Мне было интересно…
- Я испытывал затруднение…
- Мне понравилось…
- Я бы хотел…

МОЛОДЦЫ!

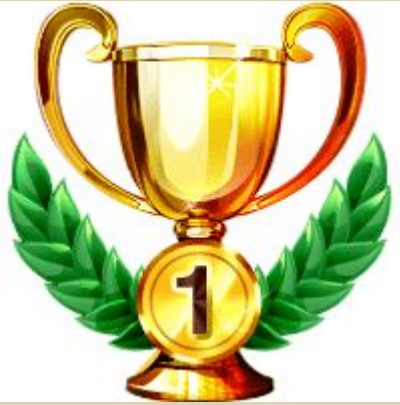