Координатная плоскость

Мосенкова Любовь Анатольевна
Учитель математики МОУ сош №2 г.Вязьмы и школы «Интеллект»

Великий математик Принсгейм, сказал :

«В математике живет всегда:

художник,

архитектор

и даже поэт».

Вот и мы с вами сегодня на уроке будем творить:

рисовать и строить!

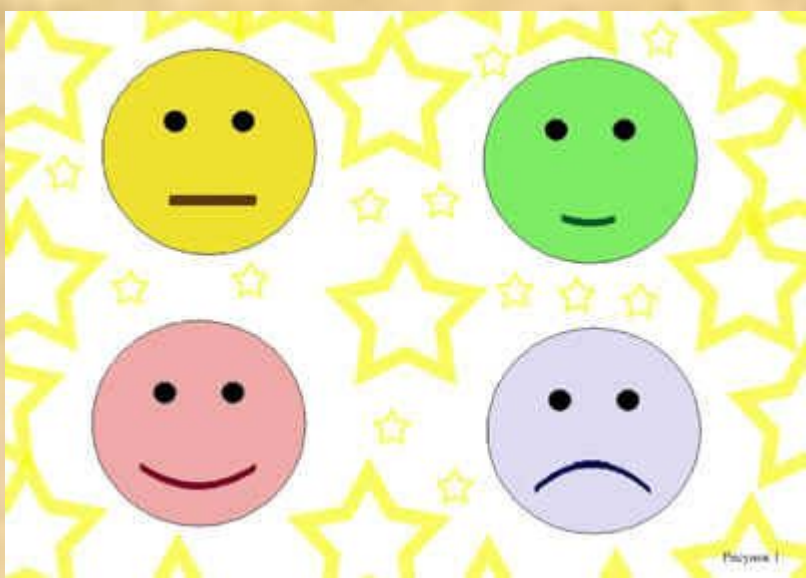

- На листочках каждый ученик зарисовывает тот вид лица, который соответствует его настроению.

Цель: научить учащихся строить точки по заданным её координатам и определять координаты точки, отмеченной на координатной плоскости.

Задачи:

- **ознакомить** учащихся с прямоугольной системой координат на плоскости;
- **научить** свободно ориентироваться на координатной плоскости;
- хорошо **воспринимать** на слух координаты;
- четко и аккуратно **выполнять** геометрические построения;
- **развивать** творческие способности;
- **активизировать** внимание учащихся с помощью применения мультимедийных средств;
- **воспитывать** интерес к предмету и ответственность за общий результат.

Координатная прямая или координатная ось (ось х) -

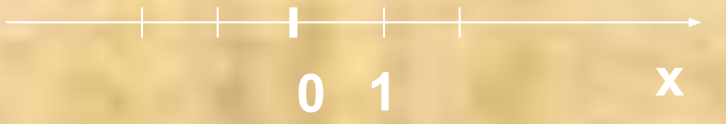

- прямая на которой выбраны:

- начальная точка О (начало отсчета),
- масштаб (единичный отрезок, т.е отрезок, длина которого считается равной 1)
- положительное направление.

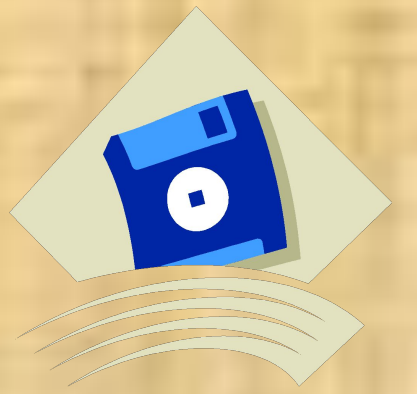

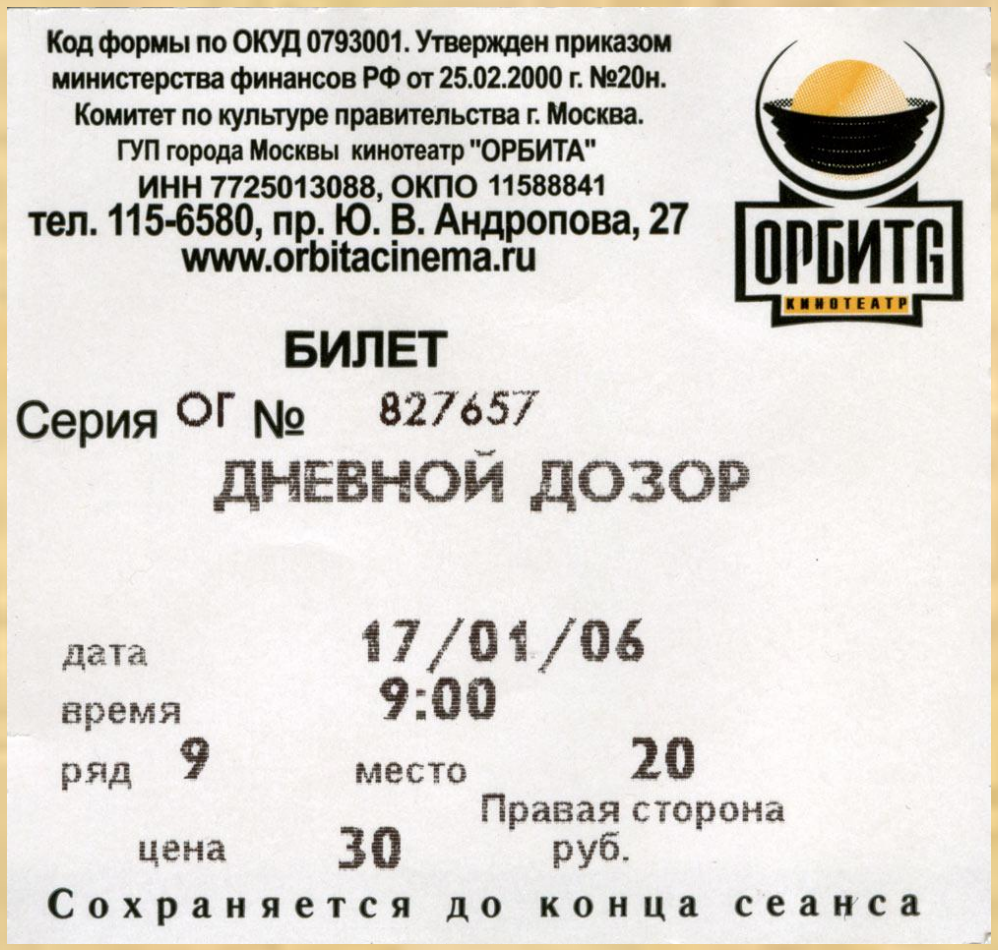

Сколько точек соответствует каждому числу на координатной прямой?

ОДНА

Код формы по ОКУД 0793001. Утвержден приказом
министерства финансов РФ от 25.02.2000 г. №20н.
Комитет по культуре правительства г. Москва.
ГУП города Москвы кинотеатр "ОРБИТА"
ИНН 7725013088, ОКПО 11588841
тел. 115-6580, пр. Ю. В. Андропова, 27
www.orbitacinema.ru

ОРБИТА
КИНОТЕАТР

БИЛЕТ

Серия ОГ № 827657

ДНЕВНОЙ ДОЗОР

дата 17/01/06
время 9:00
ряд 9 место 20
Правая сторона
цена 30 руб.

Сохраняется до конца сеанса

Чтобы правильно занять свое место,
в кинотеатре нужно знать две координаты – ряд и место

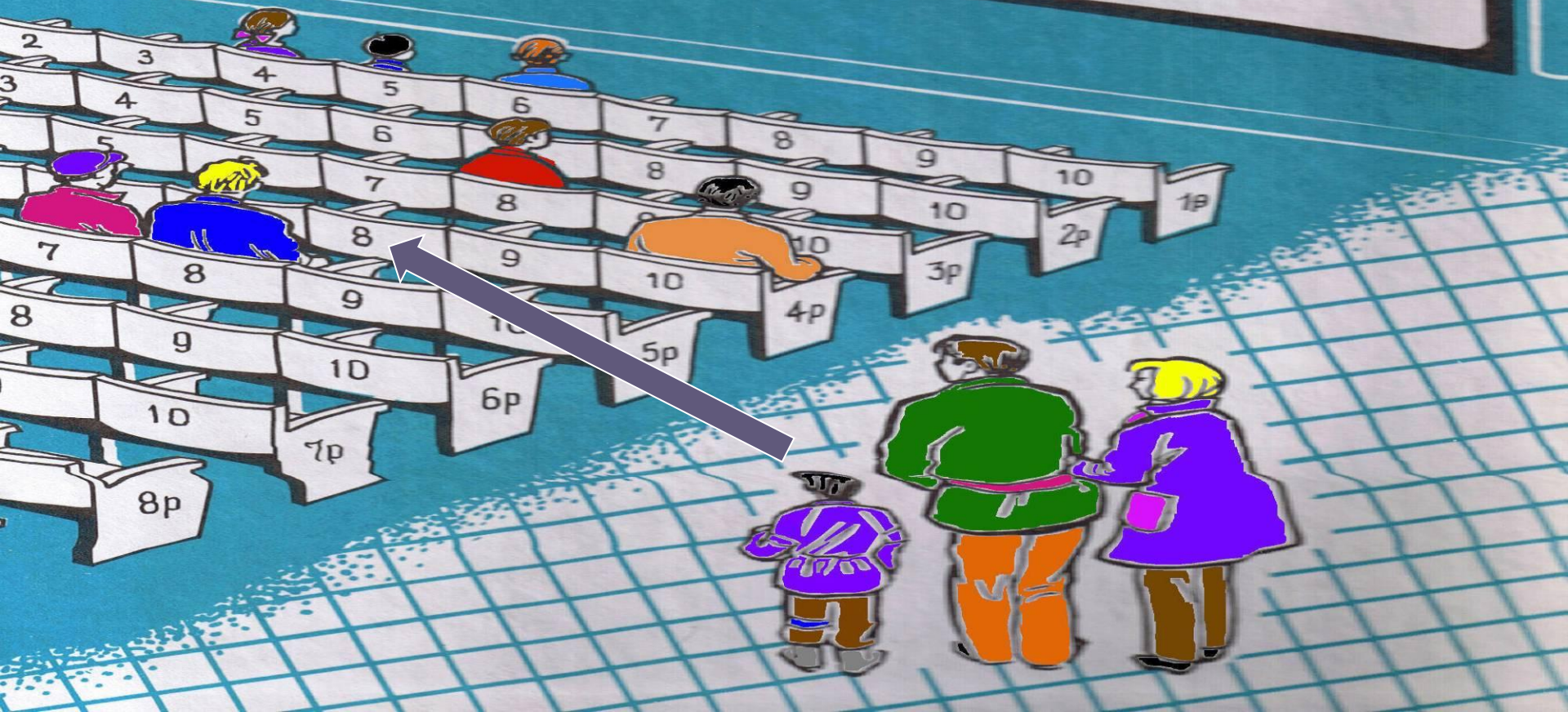

Места в зрительном зале задают двумя числами: первым числом обозначают номер ряда , а вторым – номер кресла в этом ряду. Например, ряд 4 место 8 задаётся так-(4;8)

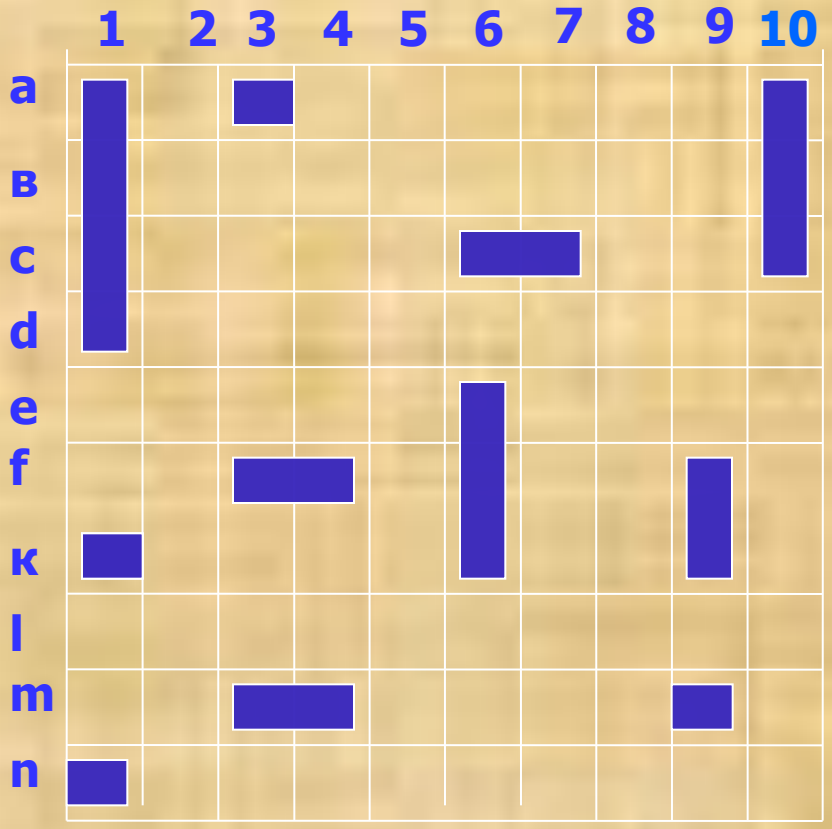

Те, кто в детстве играл в морской бой, помнят , что каждая клетка на игровом поле определялась двумя координатами - буквой и цифрой

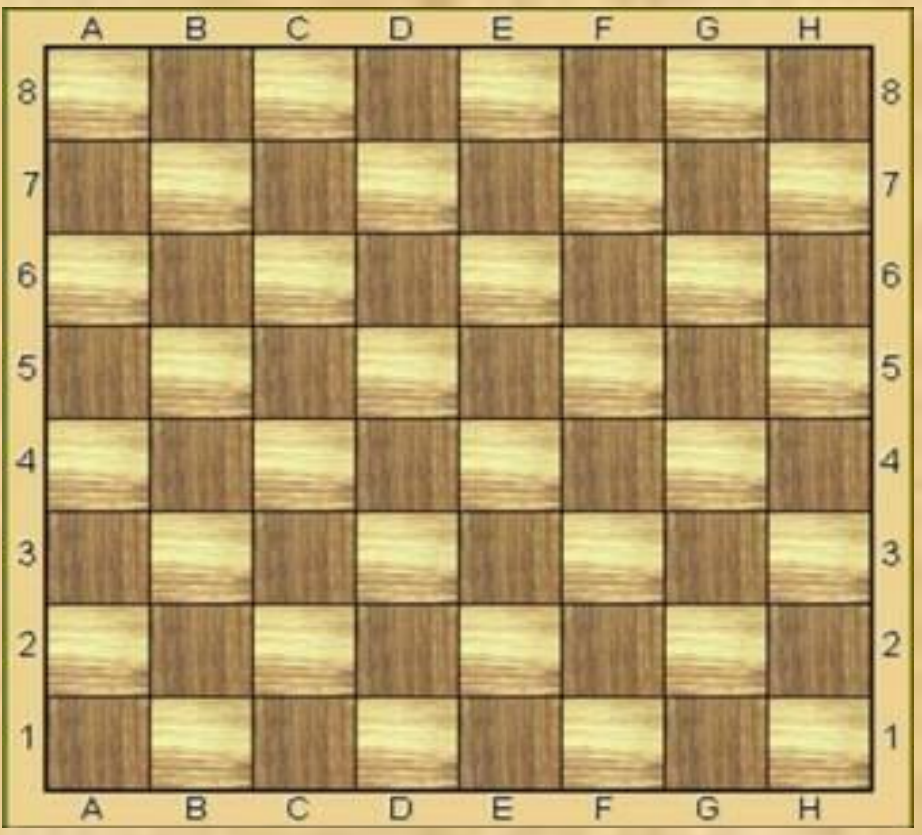

аналогично в шахматах

Система географических координат

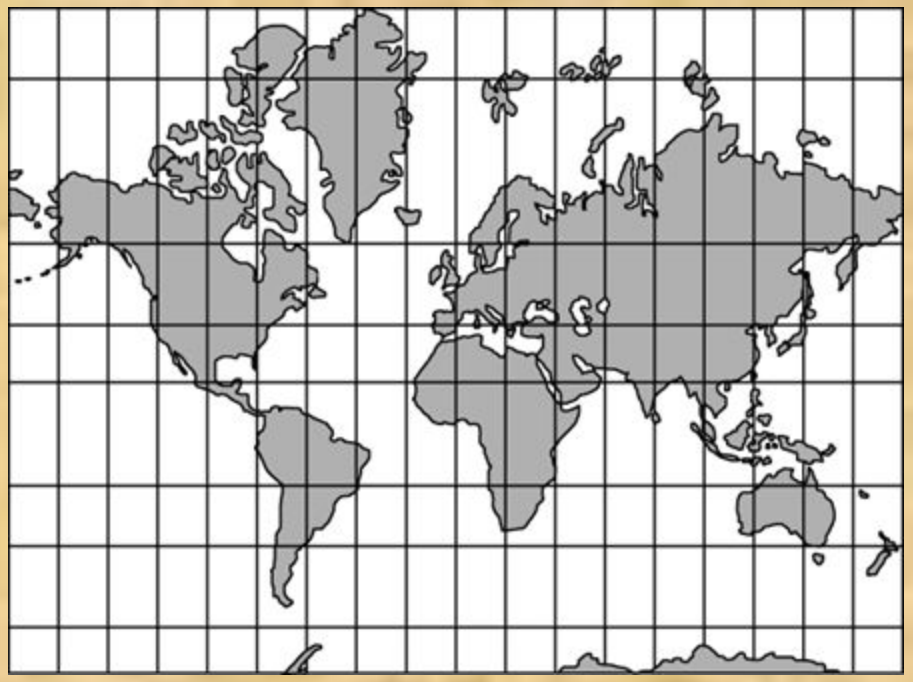

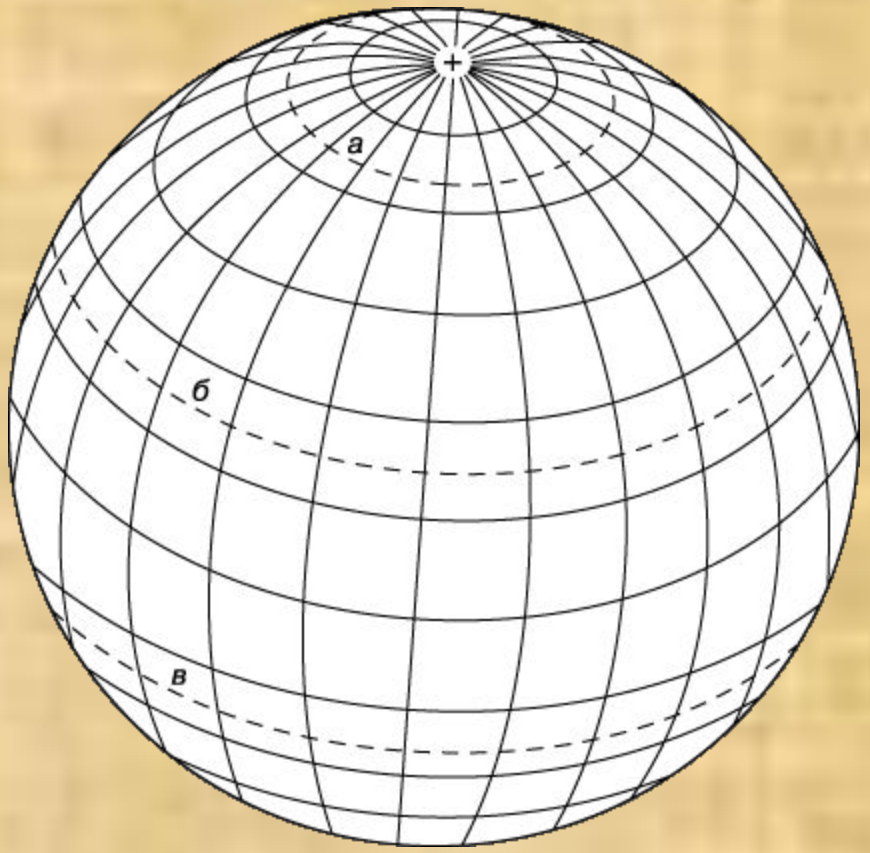

широта – параллели, долгота - меридианы

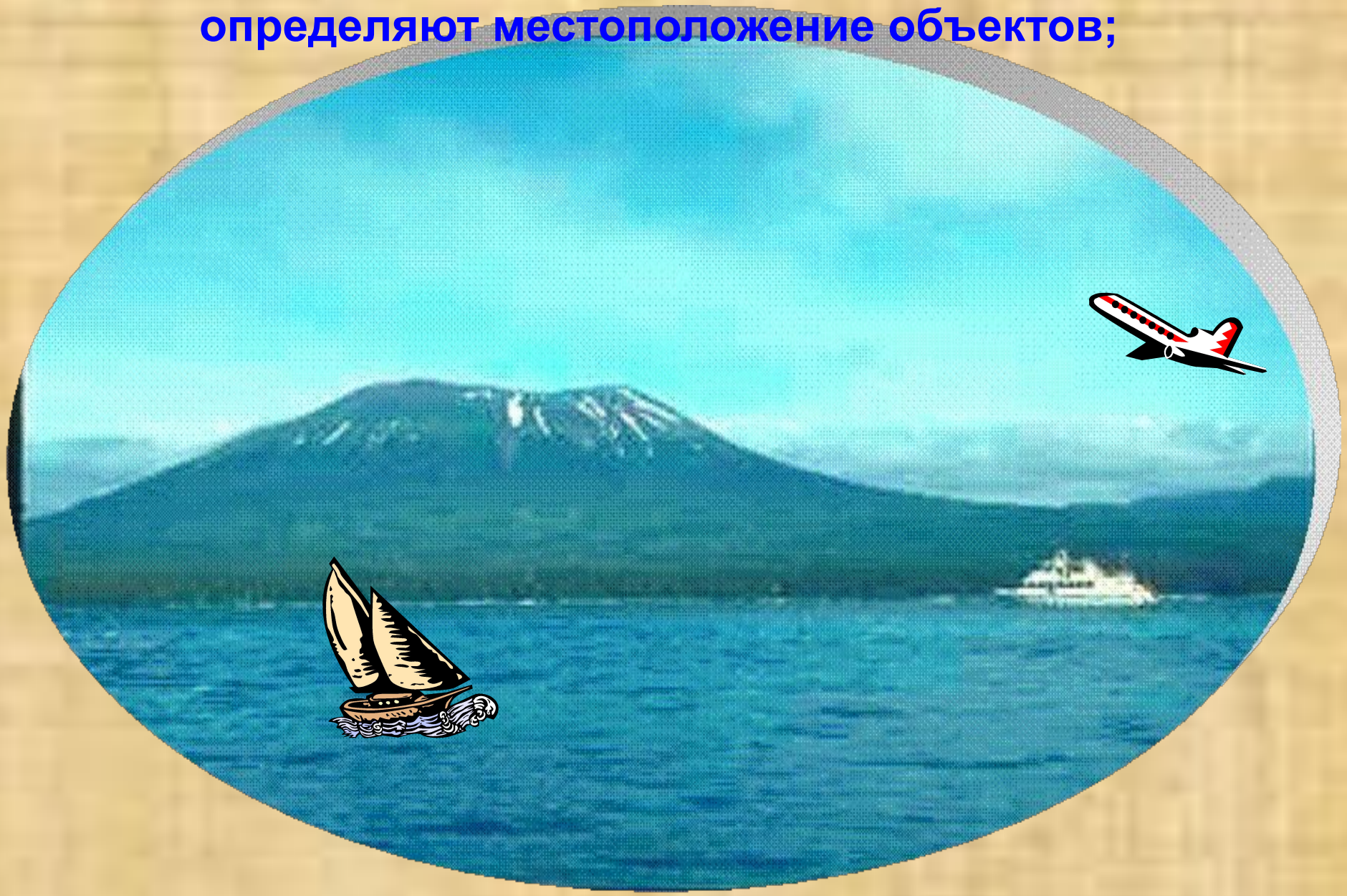

С помощью координатной сетки летчики, моряки определяют местоположение объектов;

Немного истории

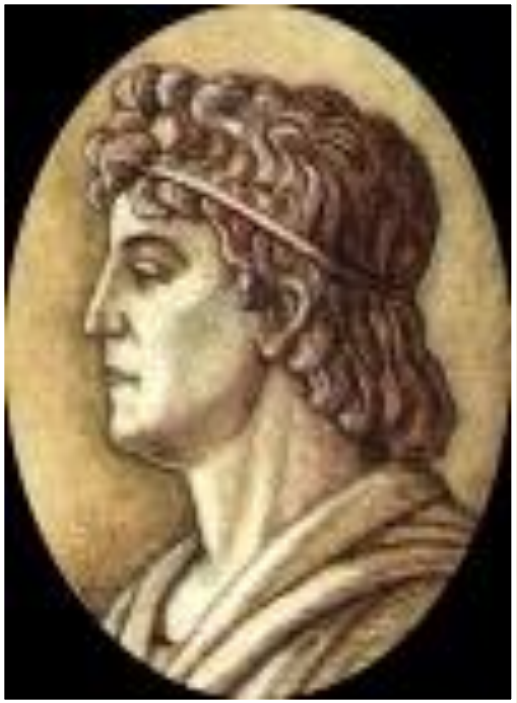

Гиппарх

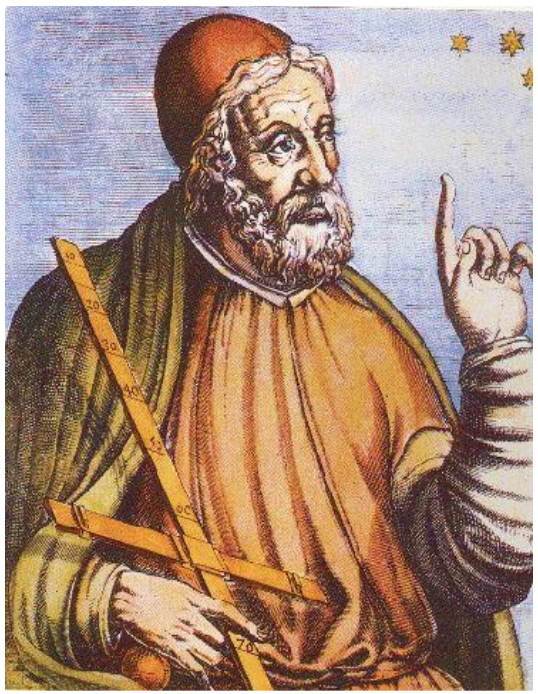

Птолемей

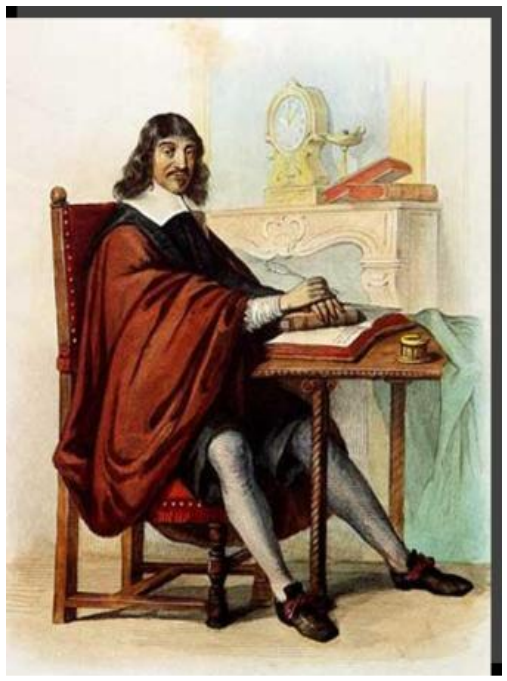

Рене Декарт

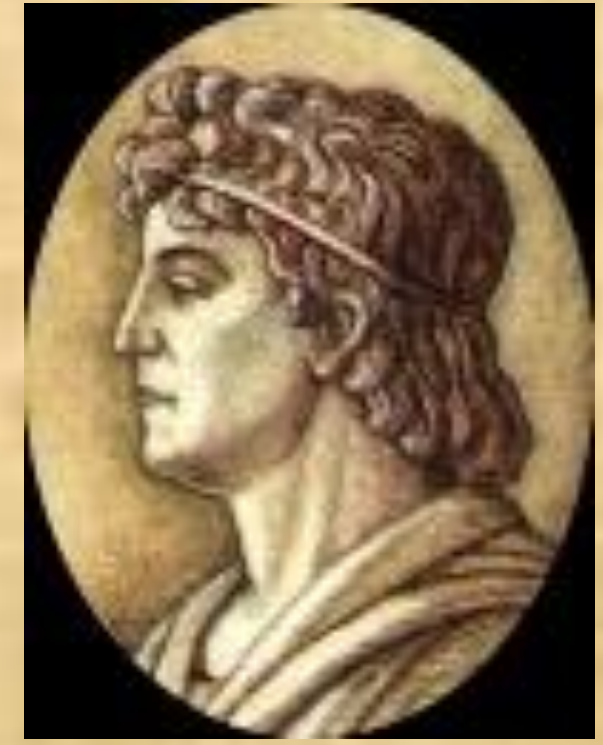

Более чем за 100 лет до н.э греческий ученый Гиппарх предложил опоясать на карте земной шар параллелями и меридианами и ввести теперь хорошо известные географические координаты: широту и долготу и обозначить их числами.

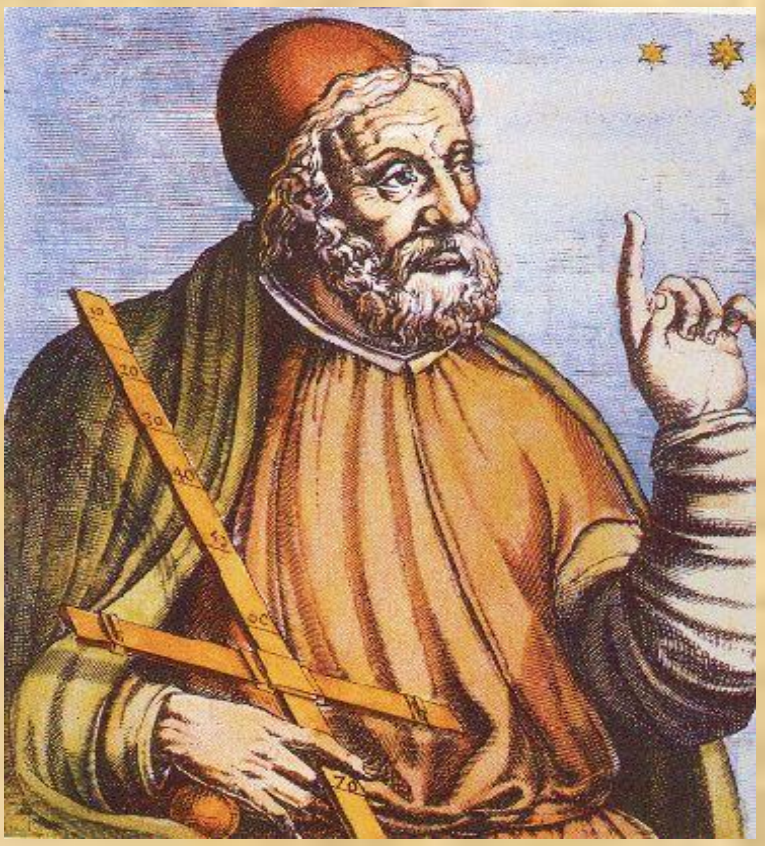

Во II веке н.э. знаменитый древнегреческий астроном Клавдий Птолемей уже пользовался долготой и широтой в качестве географических координат.

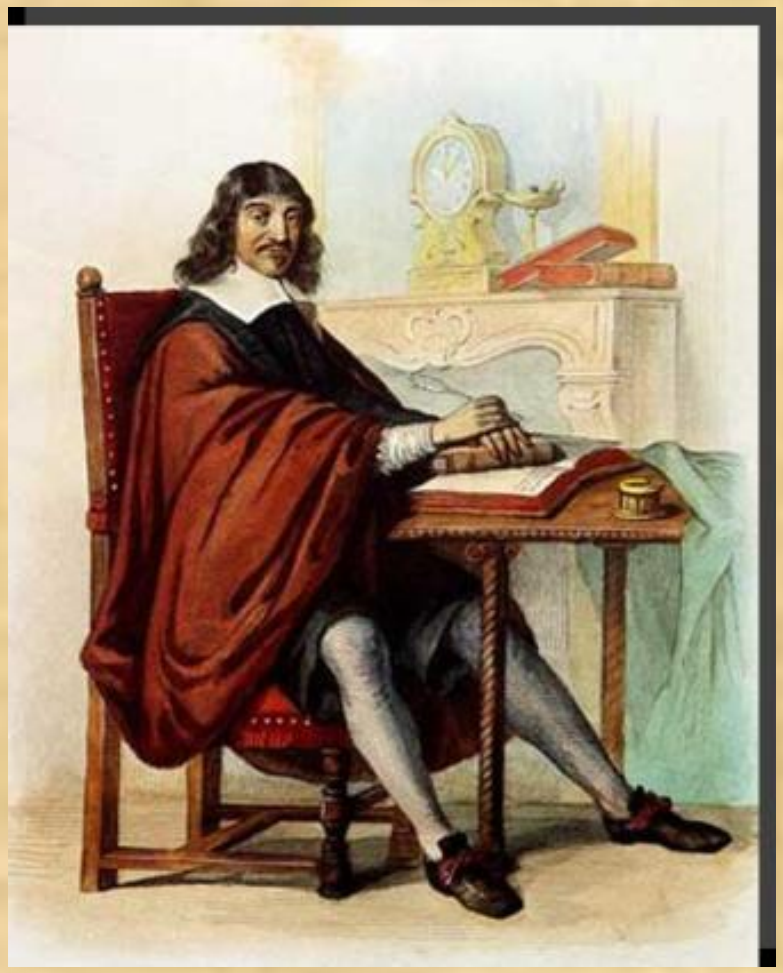

Рене Декарт (1596-1650) французский философ, естествоиспытатель, математик. Целью Декарта было описание природы при помощи математических законов. Автор координатной плоскости, поэтому ее часто называют декартовой системой координат.

Прямоугольная система координат

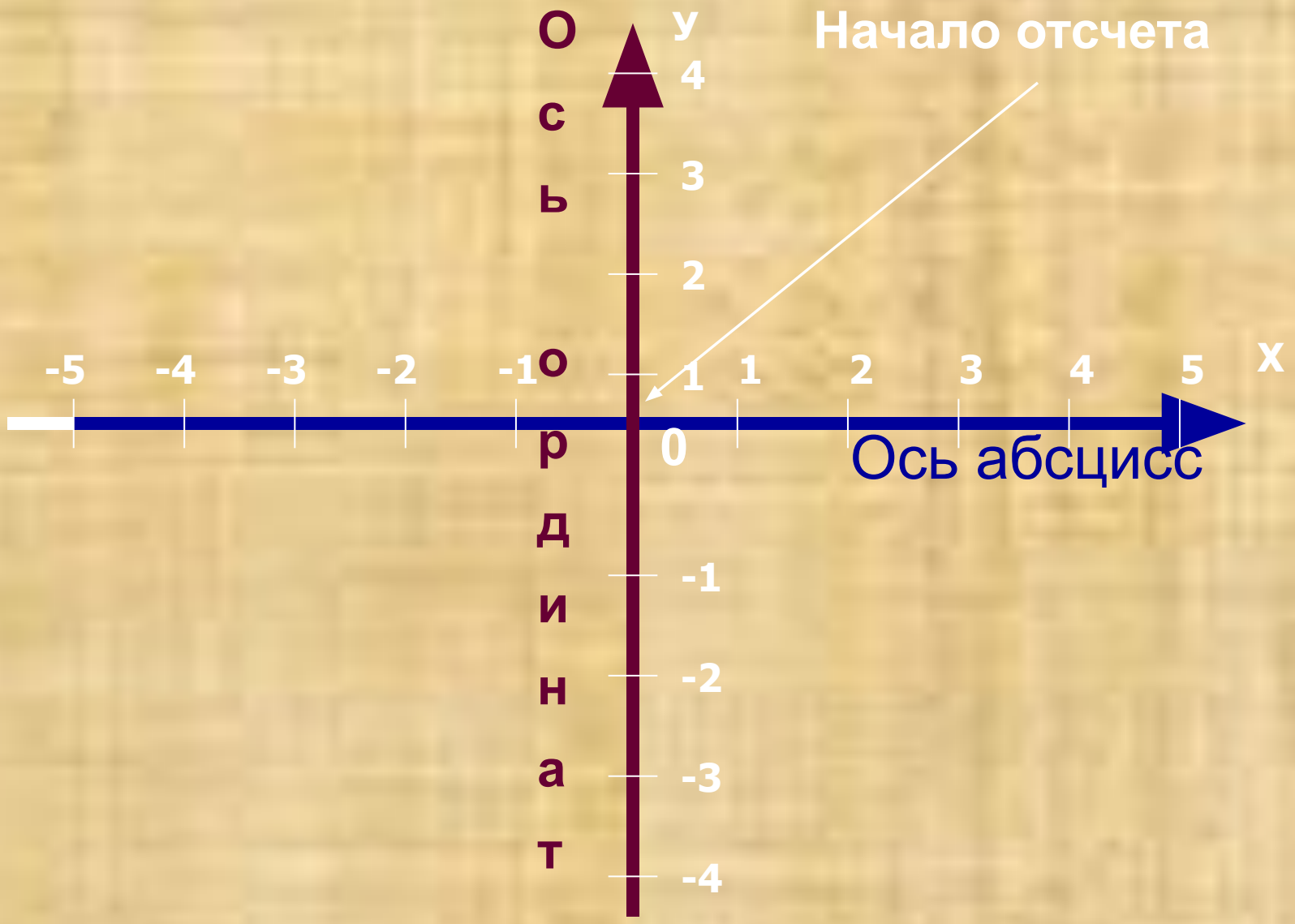

Определение

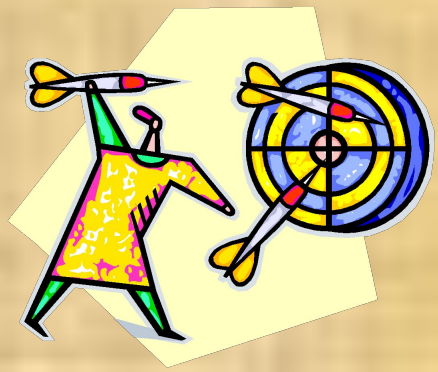

Две перпендикулярные прямые с выбранным на них направлением единичным отрезком образуют

прямоугольную систему координат.

Плоскость, на которой выбрана прямоугольная система координат, называется

координатной плоскостью.

Алгоритм построения точки А(х;у) в прямоугольной системе координат

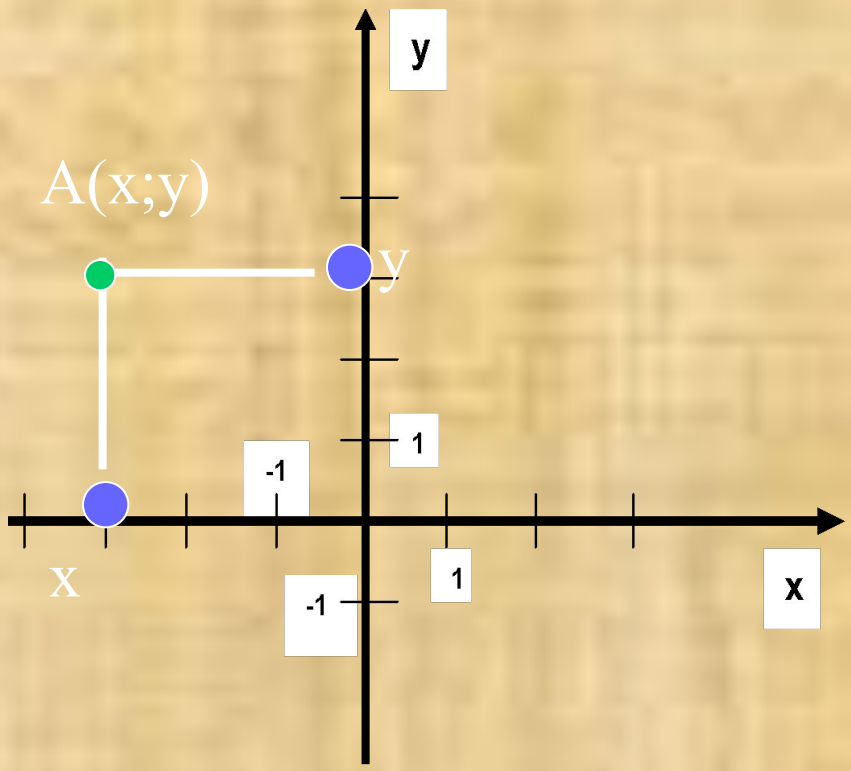

1. На оси абсцисс найти точку х.
2. Через нее провести прямую, перпендикулярную оси абсцисс.
3. На оси ординат найти точку у.
4. Через нее провести прямую, перпендикулярную оси ординат.
5. Точка пересечения проведенных прямых и есть искомая точка А с координатами(х;у)

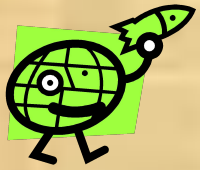

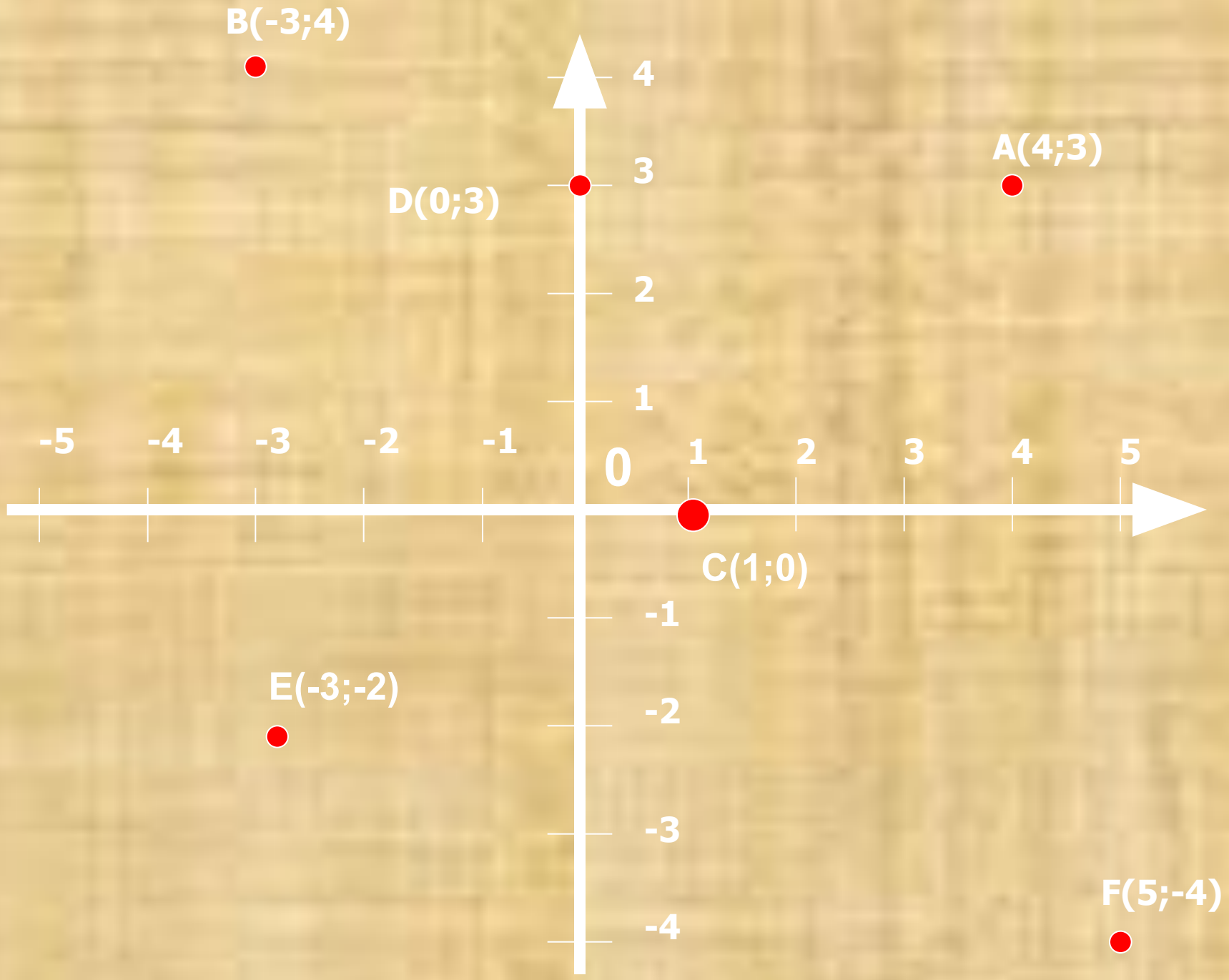

Начертите в тетради систему координат, взяв единичный отрезок длиной 1 см. Отметьте точки:

- A(4;3)
- B (-3;4)
- C(1;0)
- D(0;3)
- E(-3;-2)
- F(5;-4)

B(-3;4)
A(4;3)
D(0;3)
C(1;0)
E(-3;-2)
F(5;-4)
4
3
2
1
0
-1
-2
-3
-4
-5
-4
-3
-2
-1
1
2
3
4
5

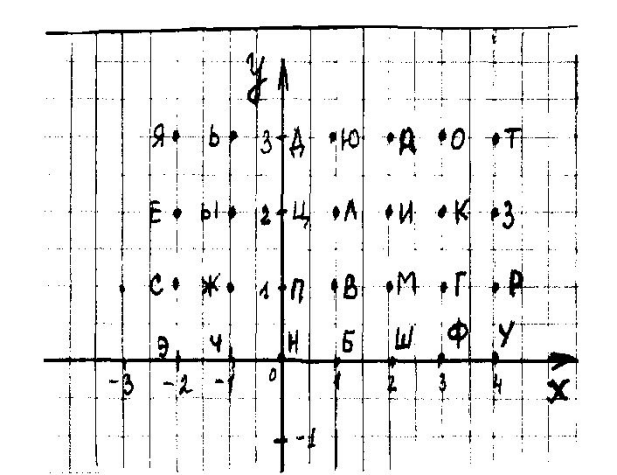

Отгадайте загадку: Я по России протекаю,
Я всем известна, но, когда
Ко мне прибавить букву с краю,
Свое значенье я теряю
И птицей становлюсь тогда.

Физкультминутка для глаз.

- 1.

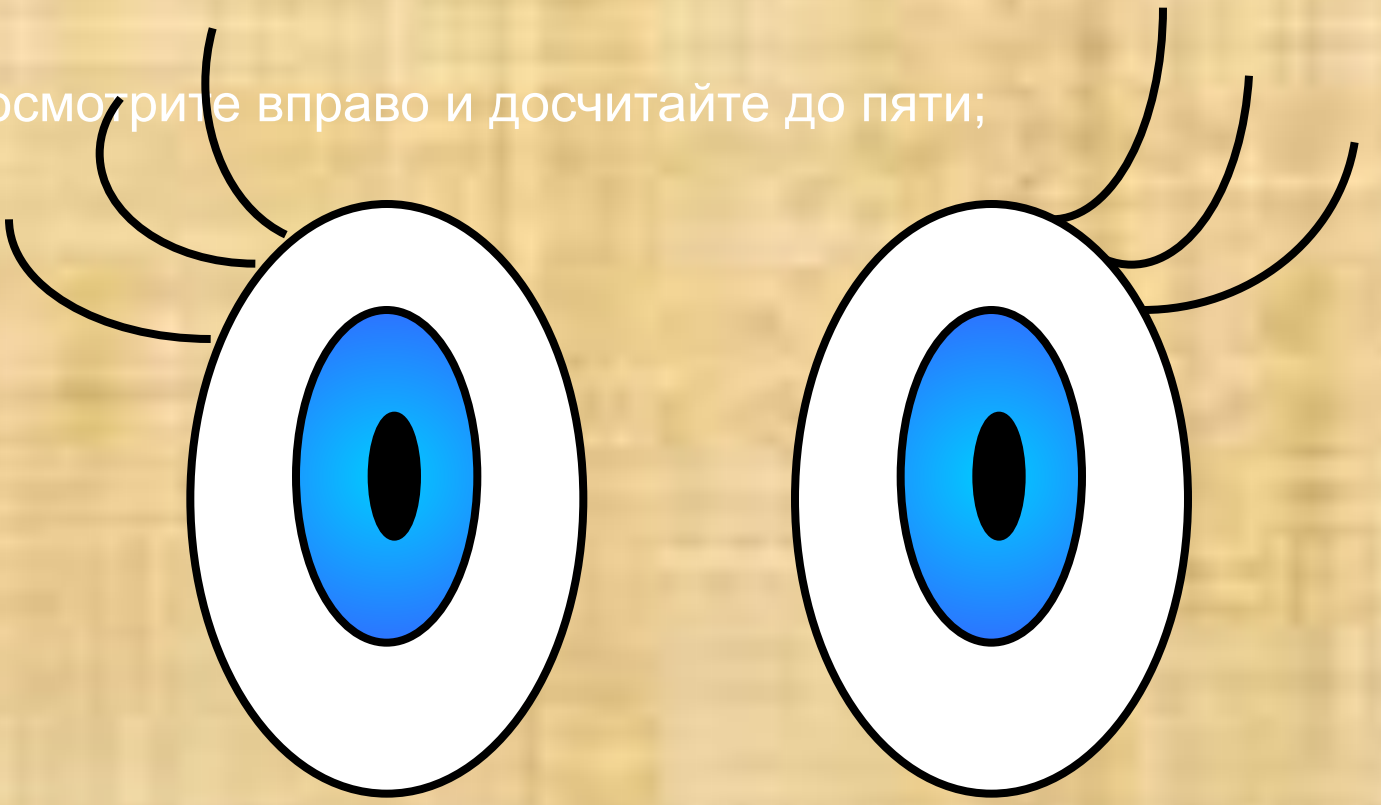

Посмотрите вправо и досчитайте до пяти;

2.

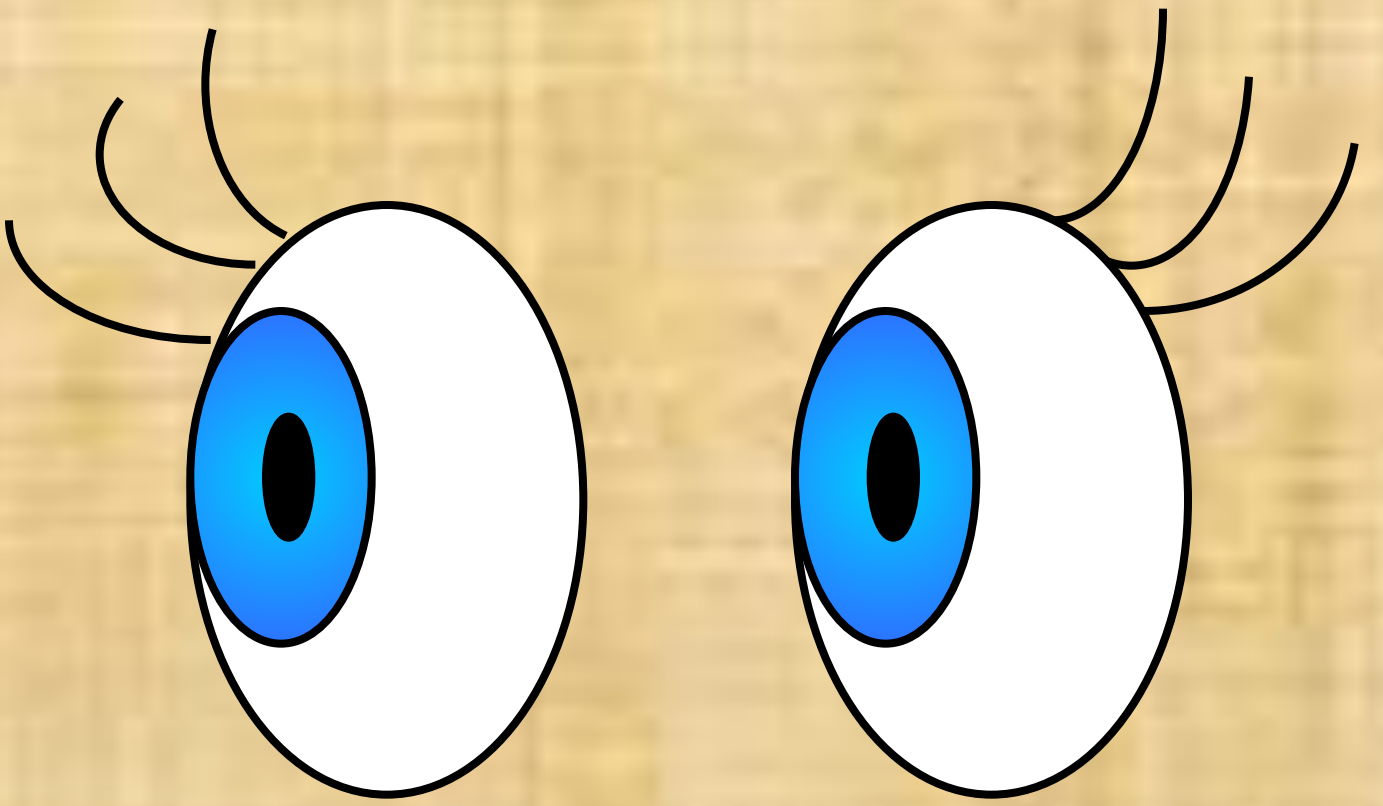

Посмотрите влево (на счет раз, два, три, четыре, пять).

3.

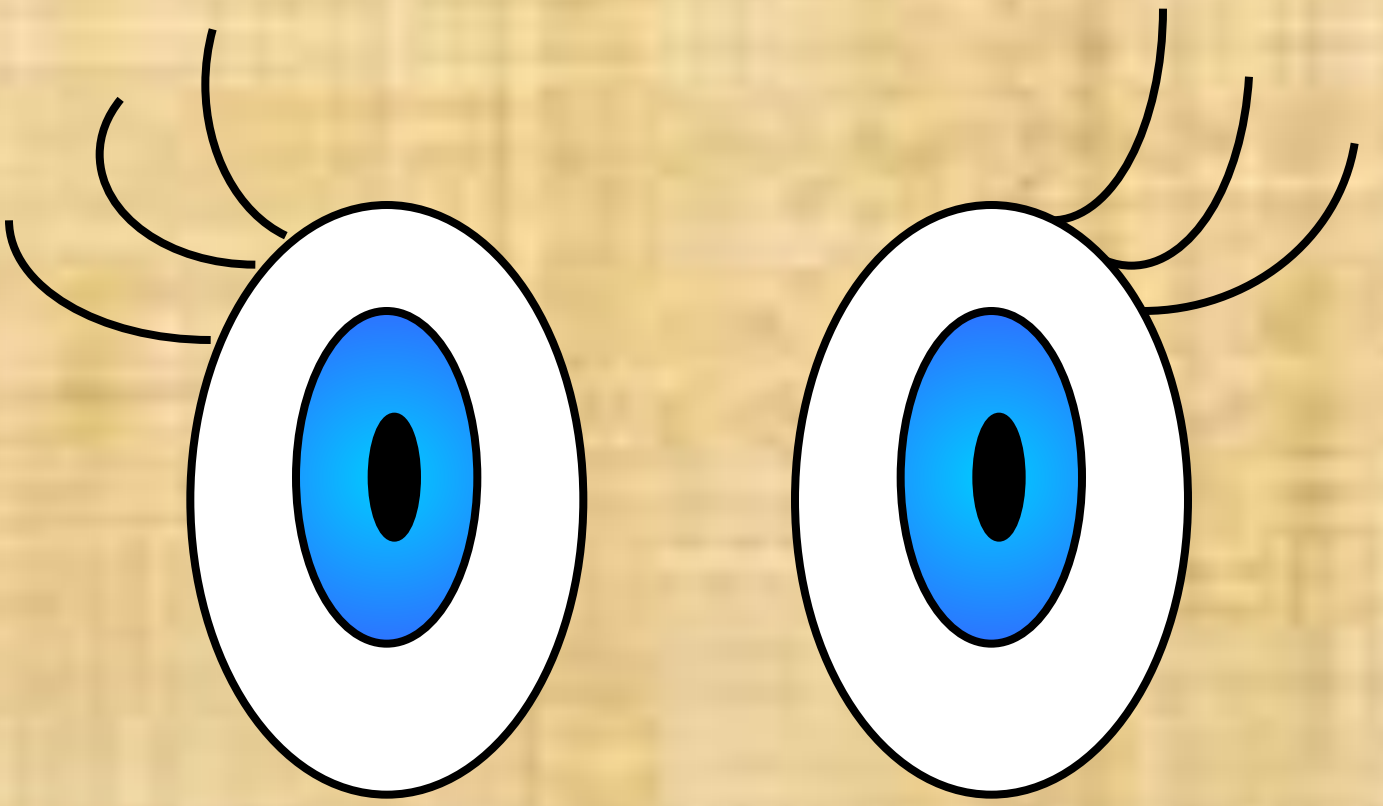

Посмотрите прямо: вверх и вниз.

4.

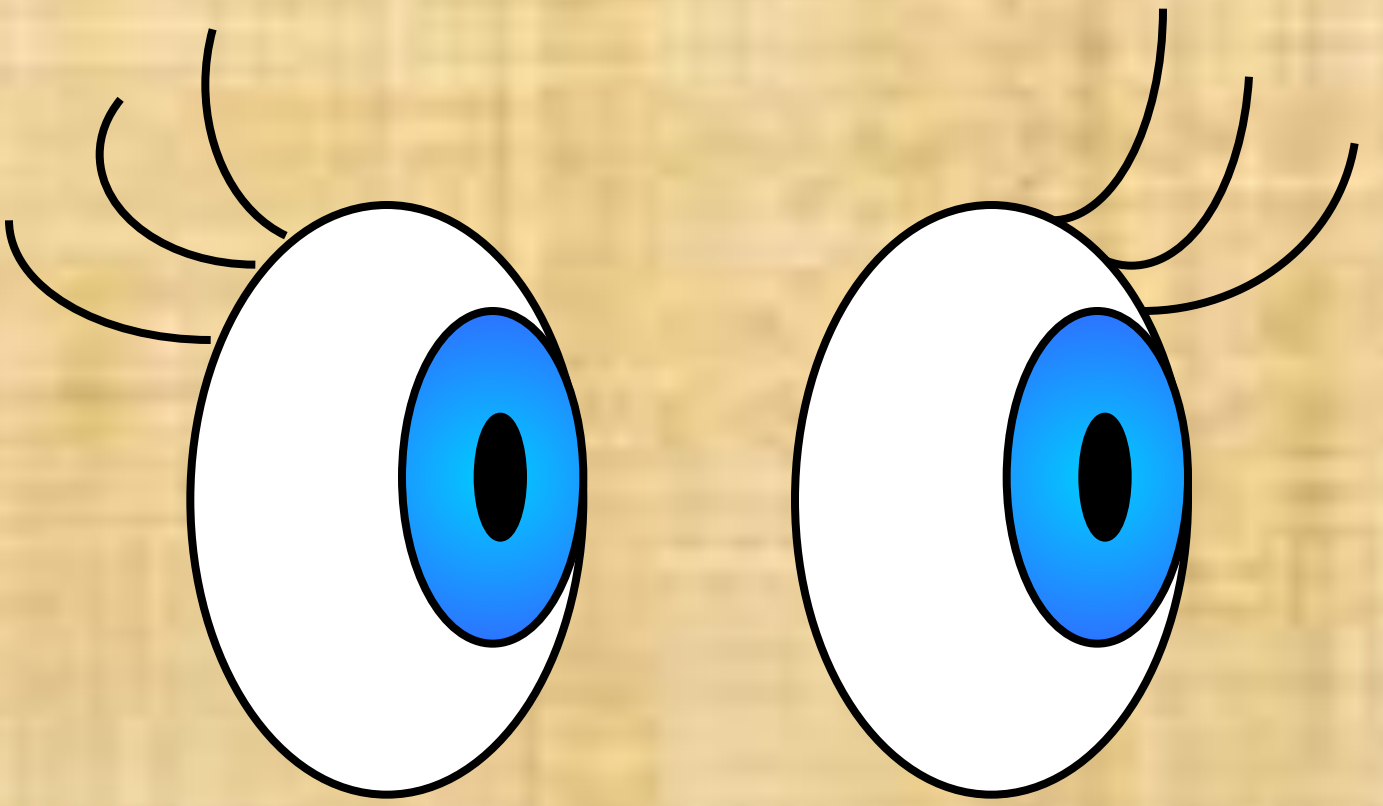

Сделайте 5 круговых движений в одну сторону, потом в другую.

5.

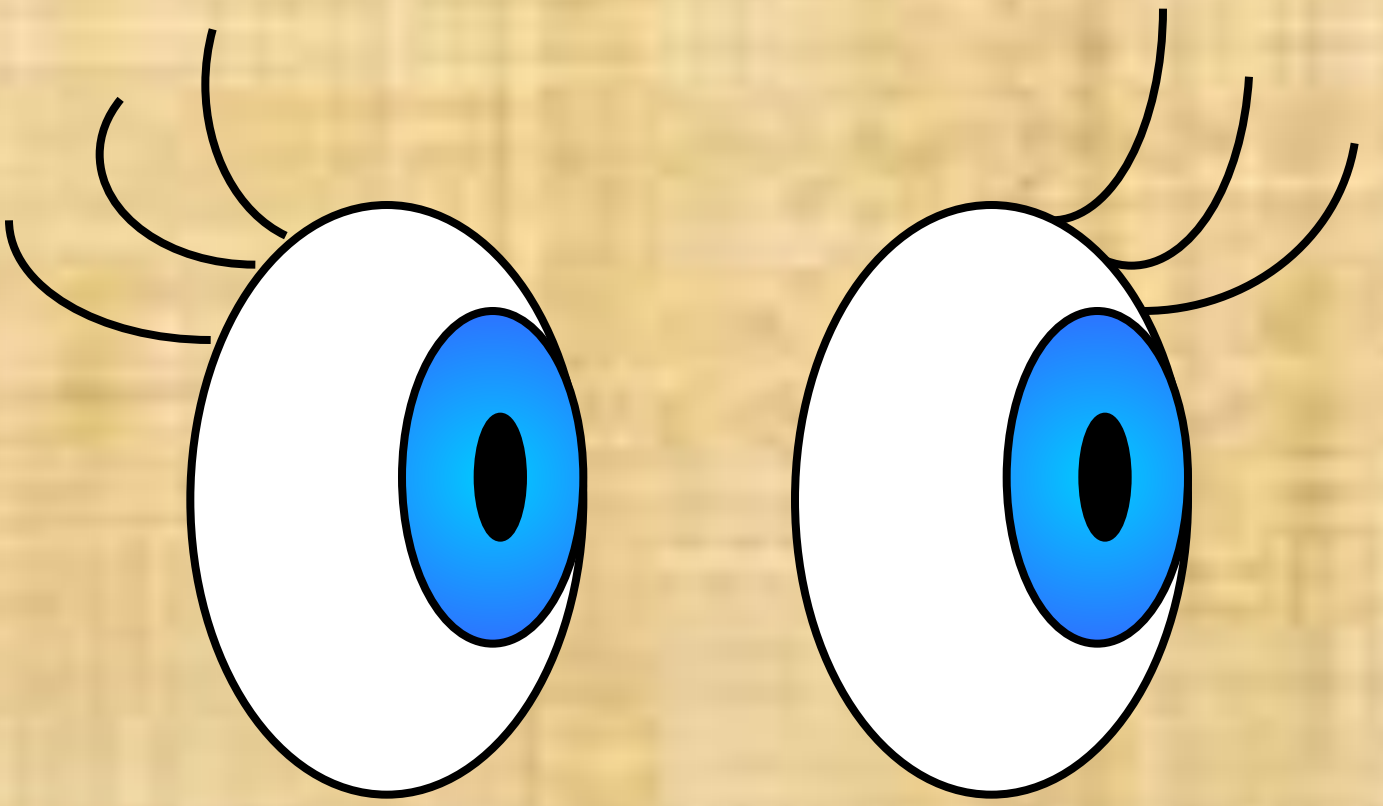

Теперь круговые движения в другую сторону.

6.

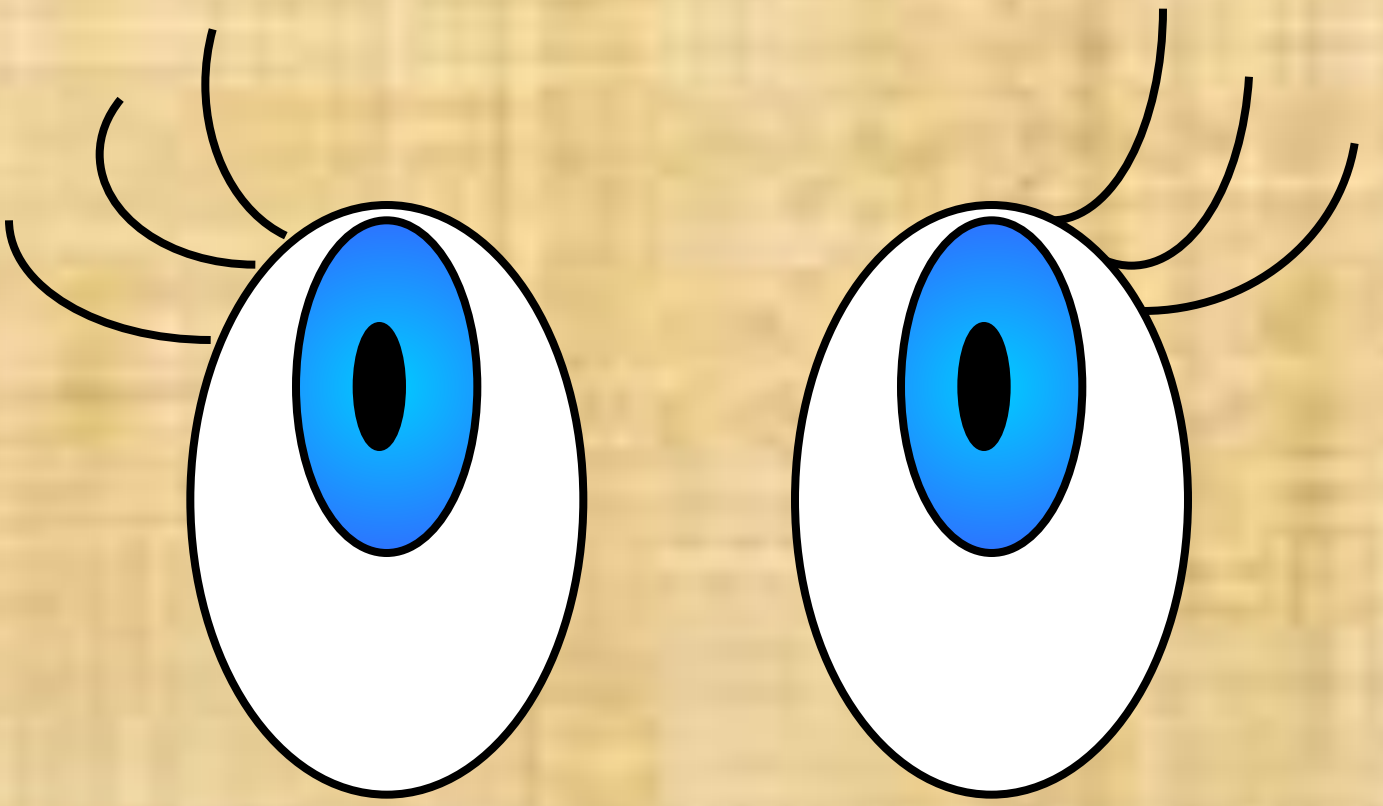

Посмотрите вверх, вниз.

7.

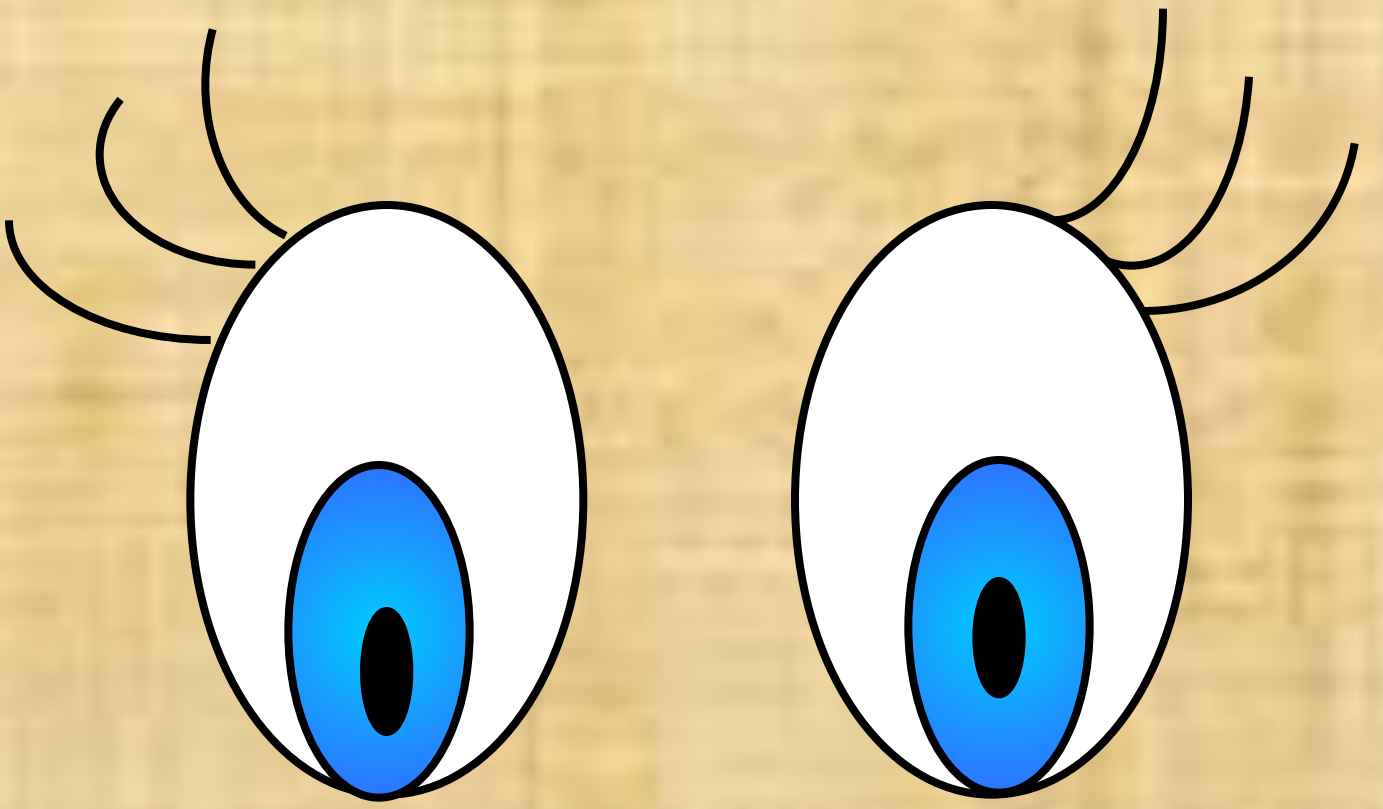

Посмотрите вниз и сделайте круговые движения глазами.

8.

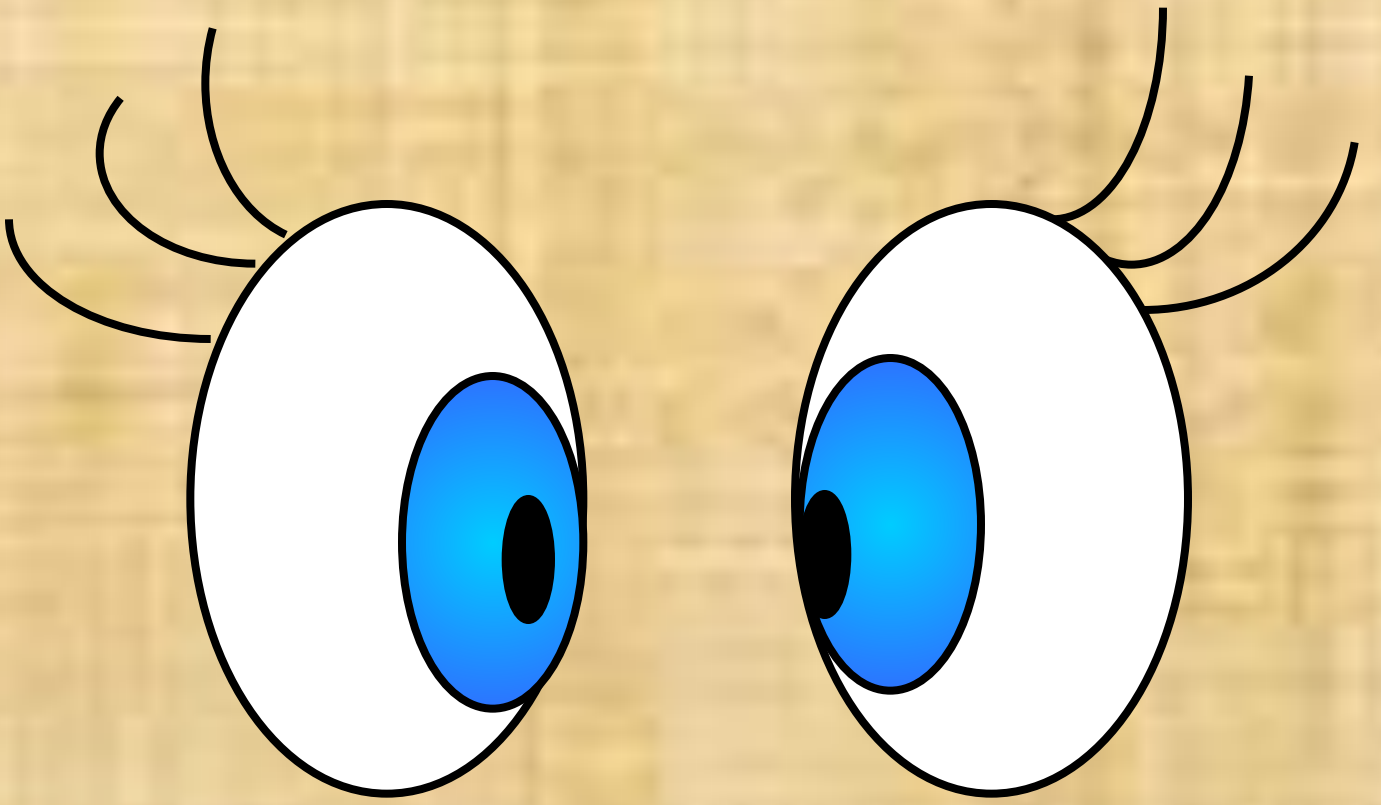

Посмотрите на кончик носа.

9.

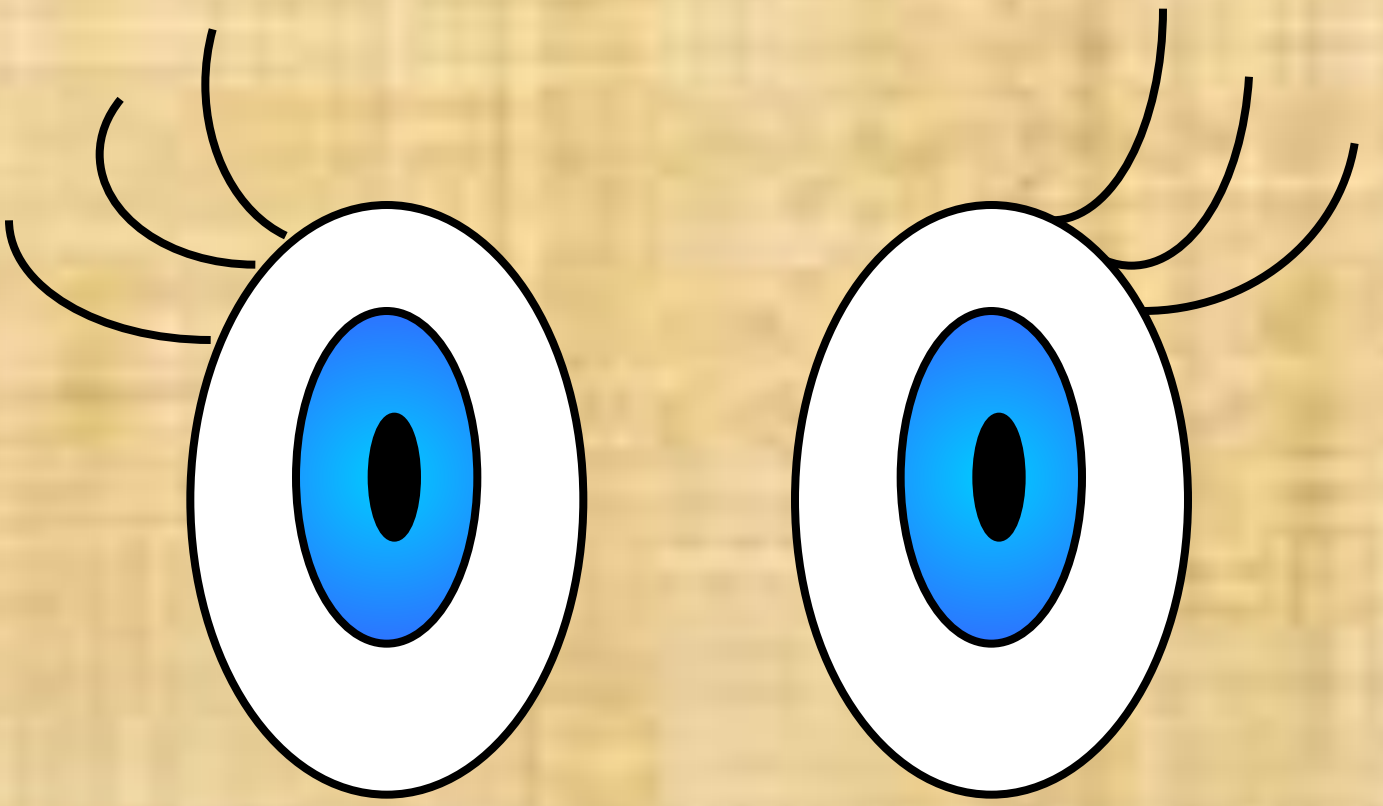

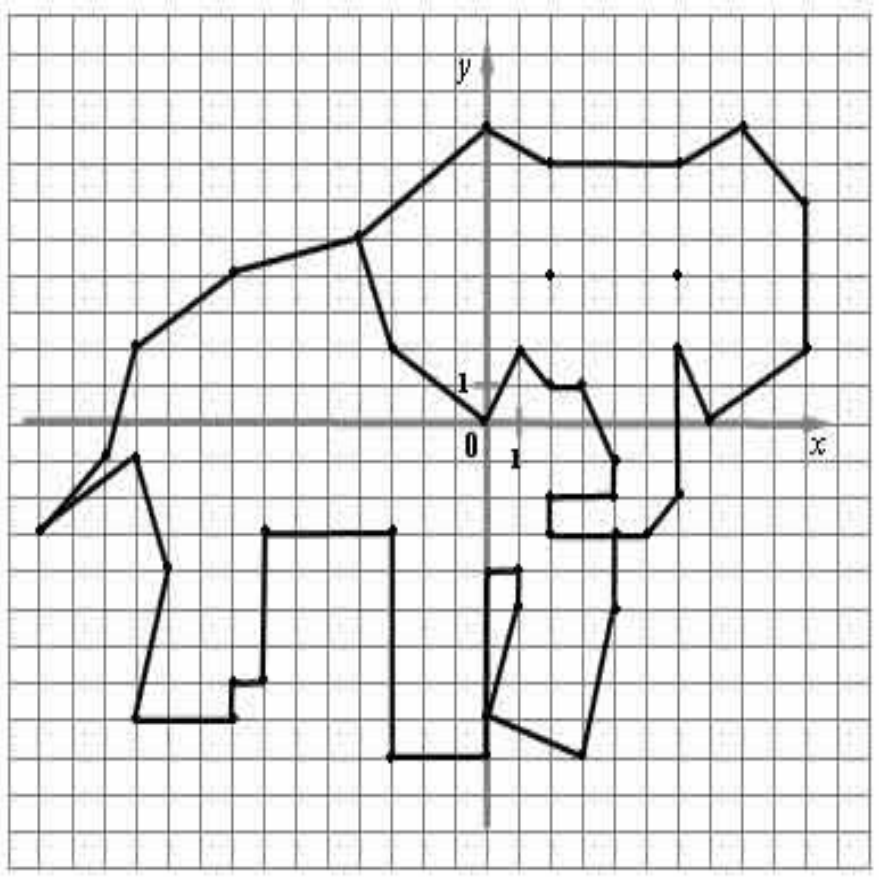

Посмотрите вдаль, поморгайте.

y
1
0
1
x

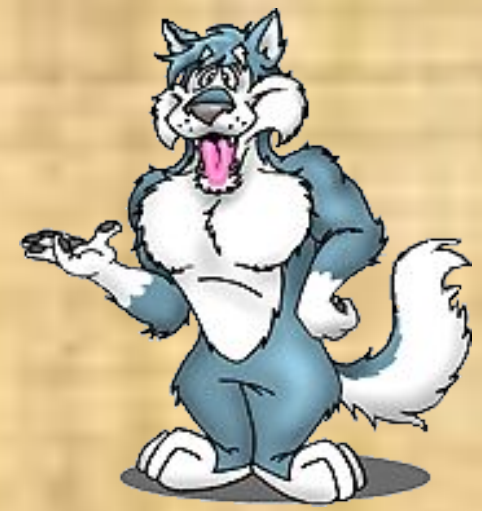

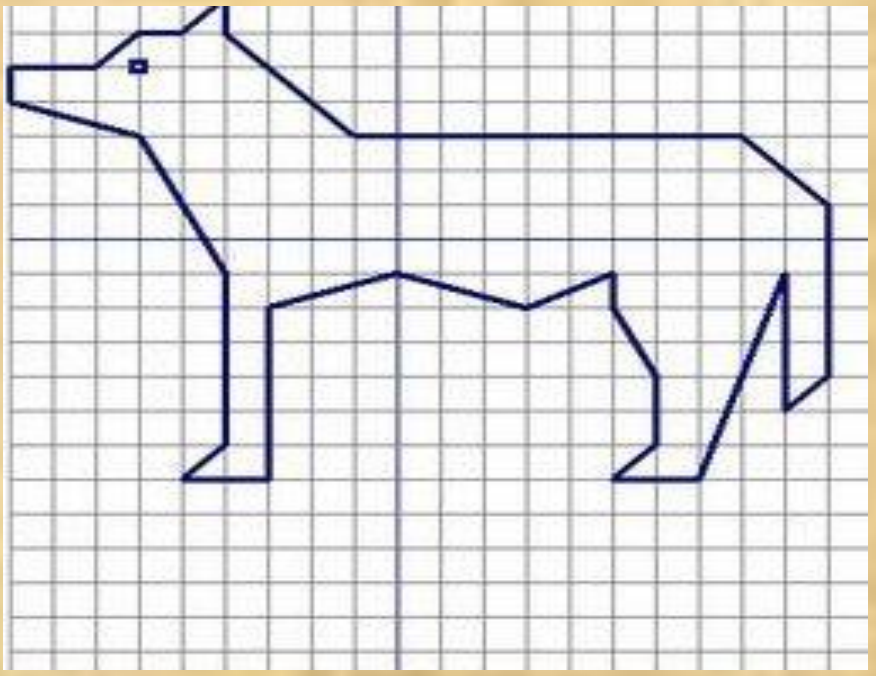

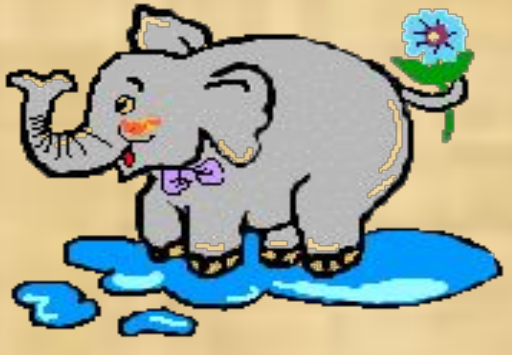

Домашнее задание:

Самостоятельно создать картинку животного и записать координаты.

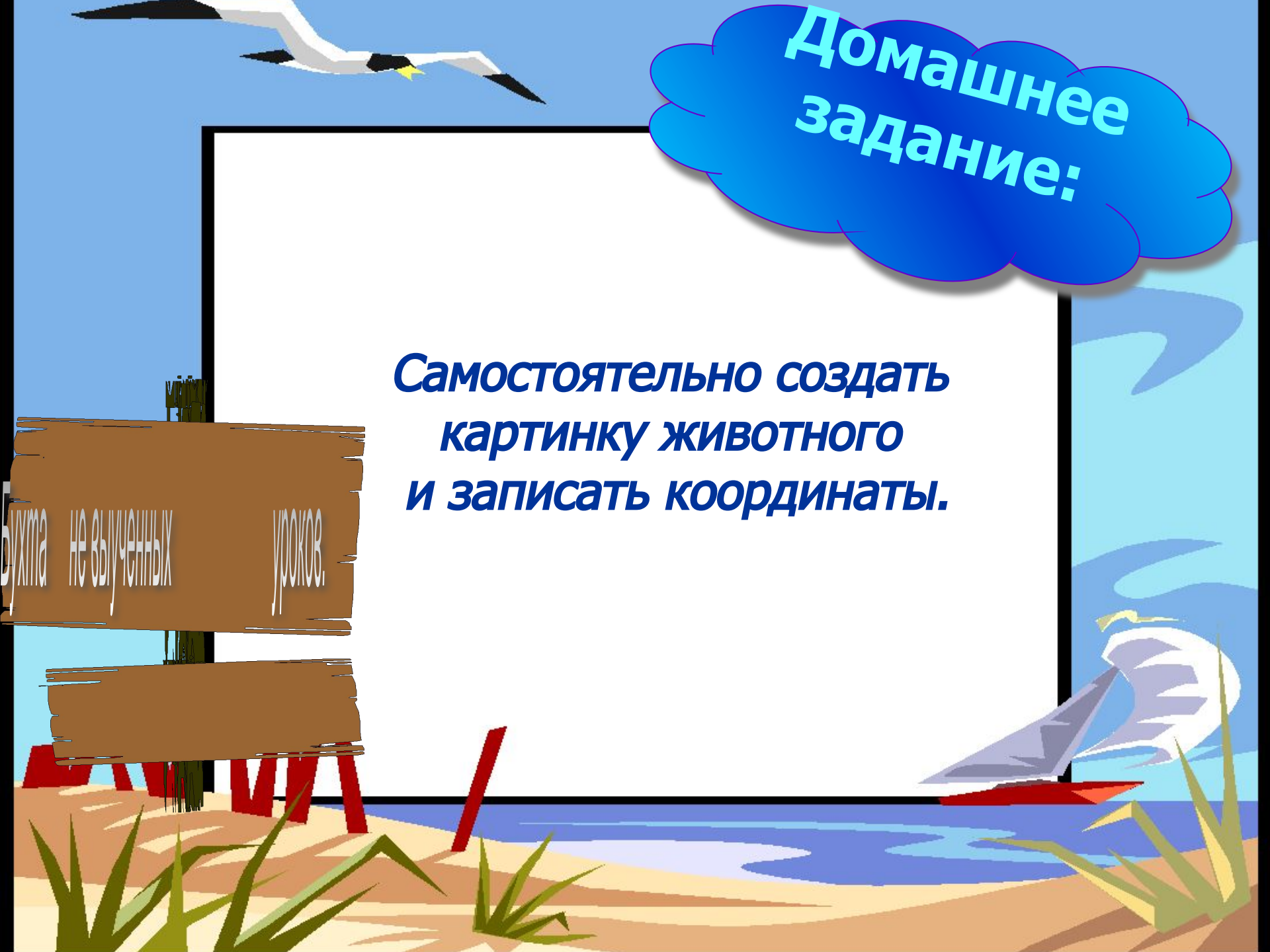

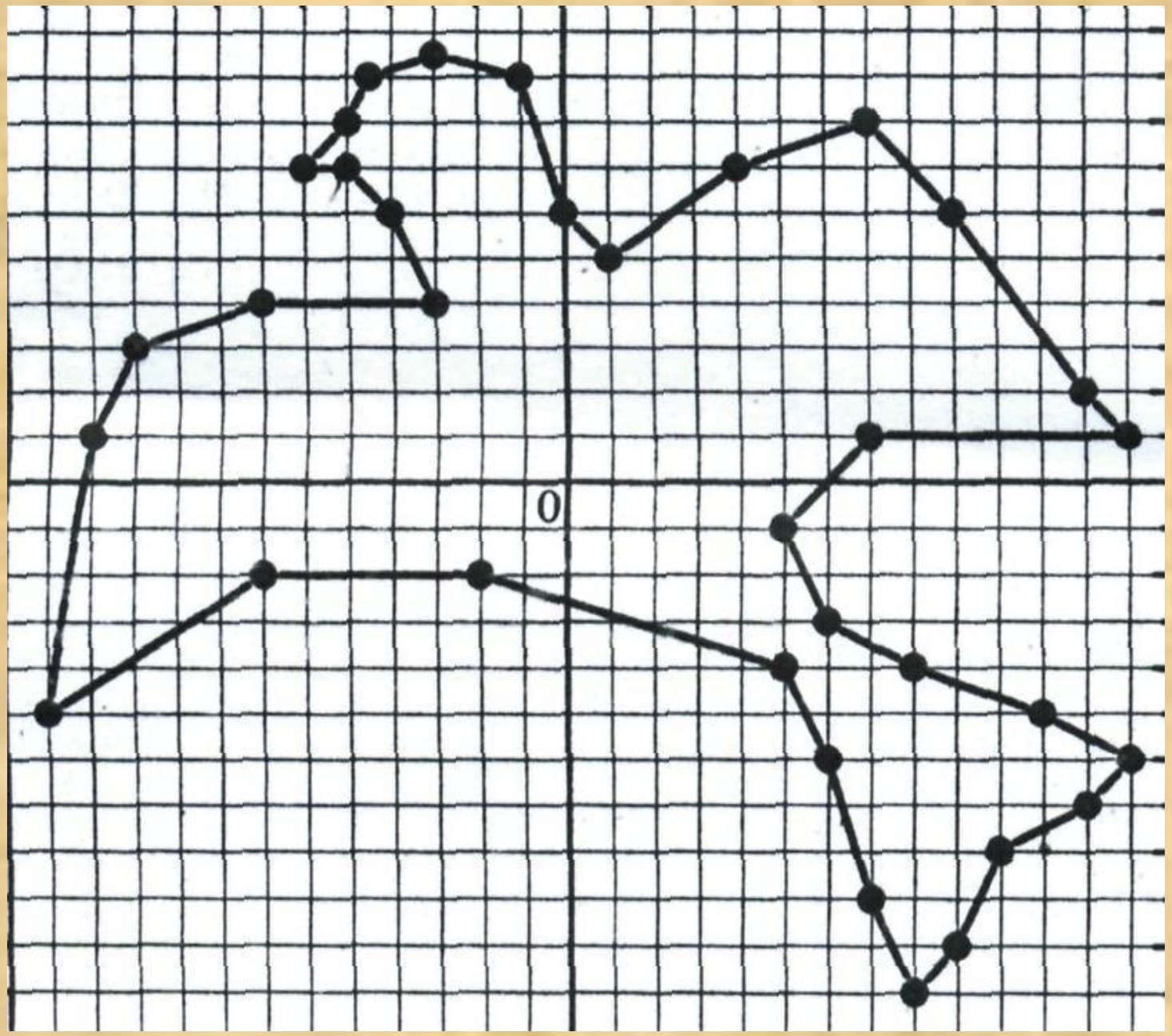
0

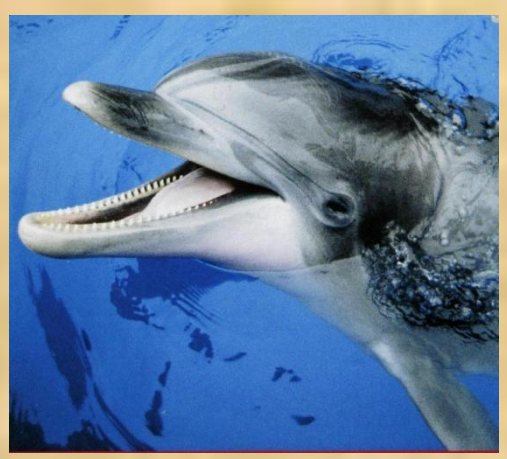

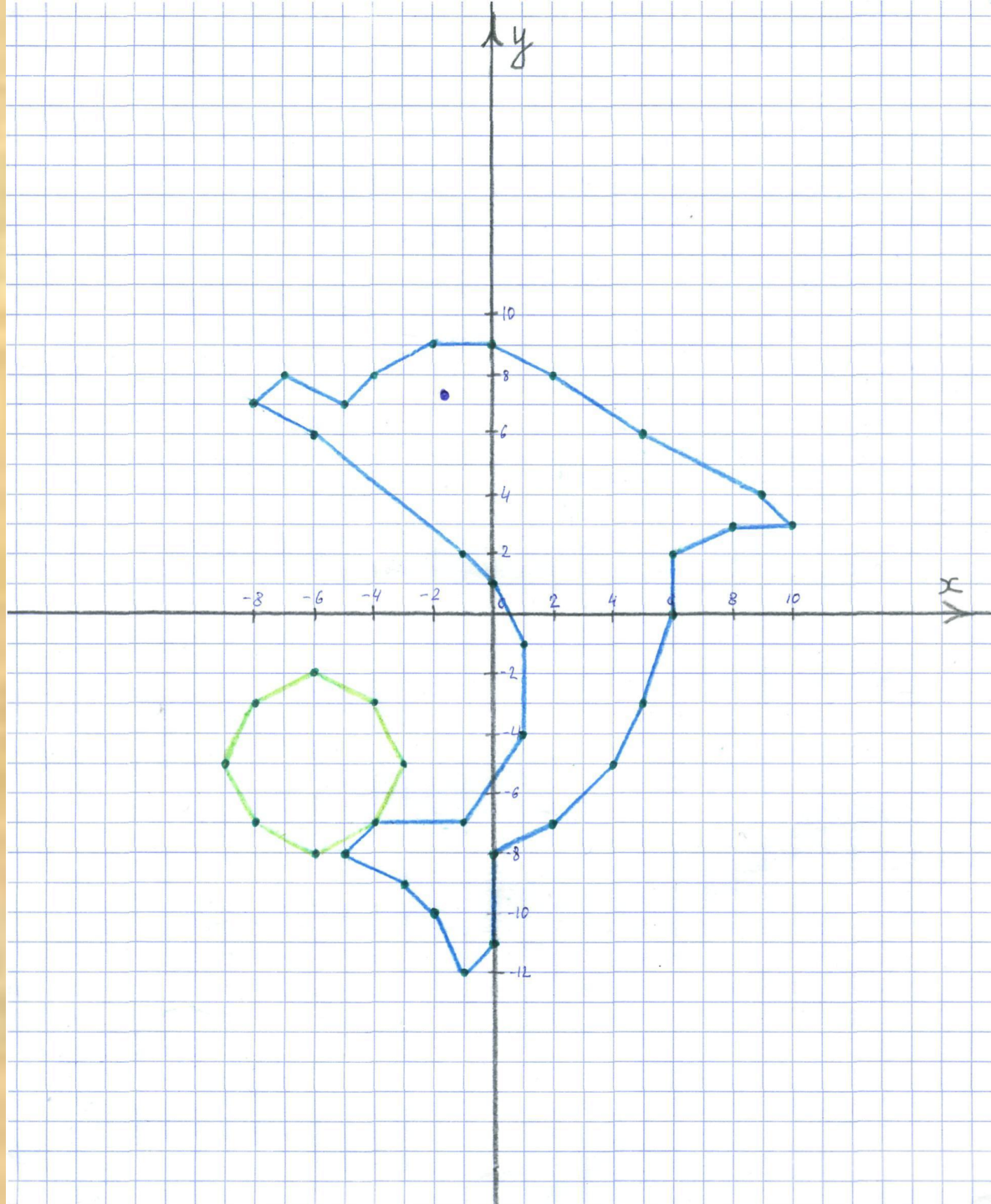
y
x
10
8
6
4
2
-2
-4
-6
-8
-10
-12
-8
-6
-4
-2
0
2
4
6
8
10

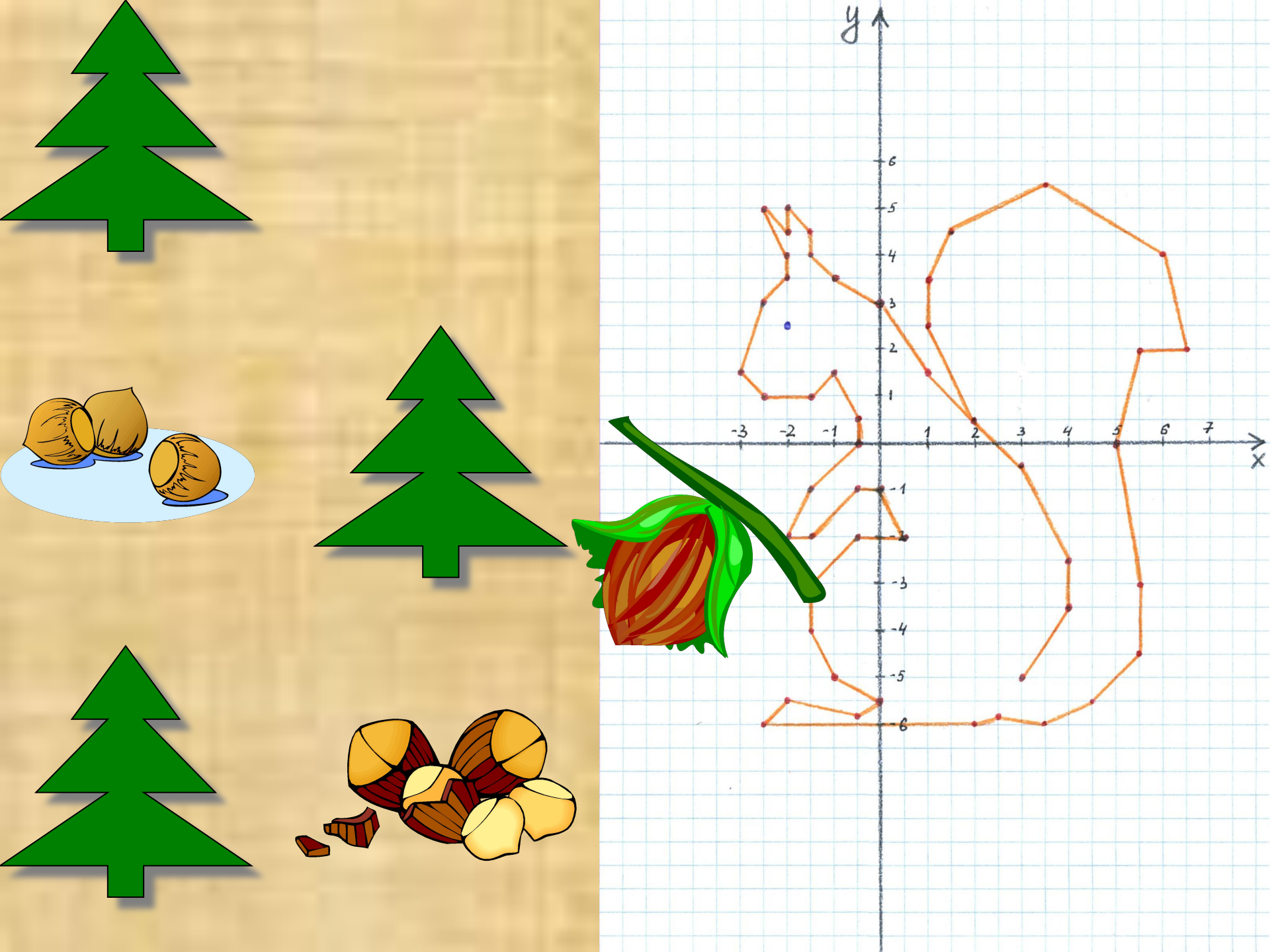
y
x
6
5
4
3
2
1
-1
-2
-3
-4
-5
-6
-3
-2
-1
1
2
3
4
5
6
7

Ну вот и закончилось наше познавательное путешествие.

ВСЕМ СПАСИБО за урок!!!

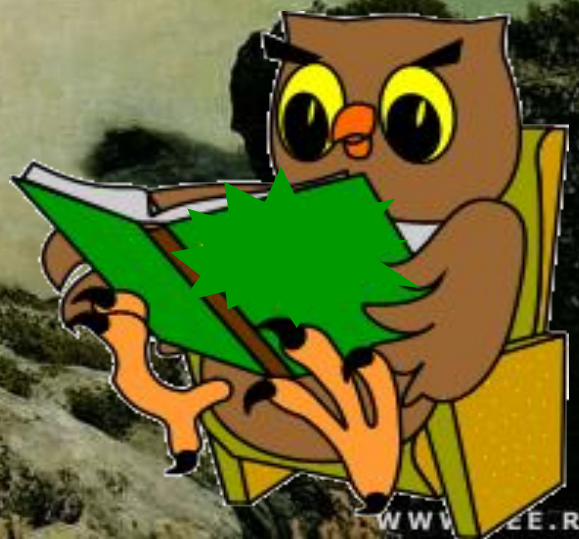

На листе бумаги обведите руку и напишите на соответствующих пальцах свое отношение к геометрии:

- ***. на большом – интересное;***
- ***2. на указательном – полезное;***
- ***3. на среднем – затруднения;***
- ***4. на безымянном –***
- ***пожелания;***
- ***5. на мизинце –***
- ***общие впечатления о предмете.***