Савченко Е.М., учитель математики,
МОУ гимназия № 1, г. Полярные Зори, Мурманской обл.

# Координаты вектора

Л.С. Атанасян "Геометрия 7-9"

pptcloud.r

**№ 912**

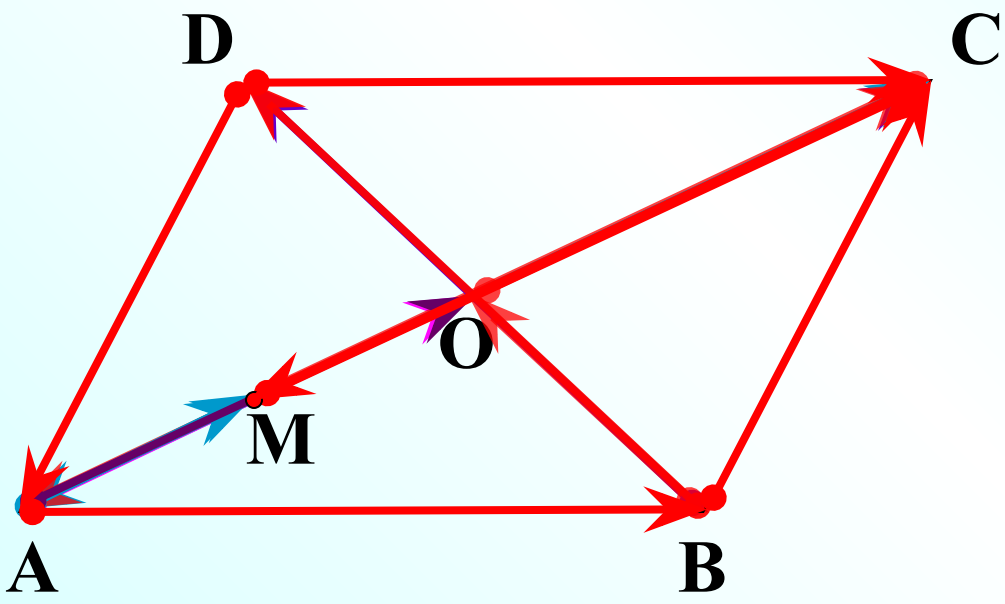

**ABCD** – параллелограмм

**M** – середина AO

$\overrightarrow{AC} = k \cdot \overrightarrow{AO}$, $k = 2$

$\overrightarrow{BO} = k \cdot \overrightarrow{BD}$, $k = \frac{1}{2}$

$\overrightarrow{OC} = k \cdot \overrightarrow{CA}$, $k = \frac{1}{2}$

$\overrightarrow{AB} = k \cdot \overrightarrow{DC}$, $k = 1$

$\overrightarrow{BC} = k \cdot \overrightarrow{DA}$, $k = 1$

$\overrightarrow{AM} = k \cdot \overrightarrow{CA}$, $k = \frac{1}{4}$

$\overrightarrow{MC} = k \cdot \overrightarrow{AM}$, $k = 3$

$\overrightarrow{AC} = k \cdot \overrightarrow{CM}$, $k = \frac{4}{3}$

$\overrightarrow{AO} = k \cdot \overrightarrow{BD}$

**k – не сущ.**

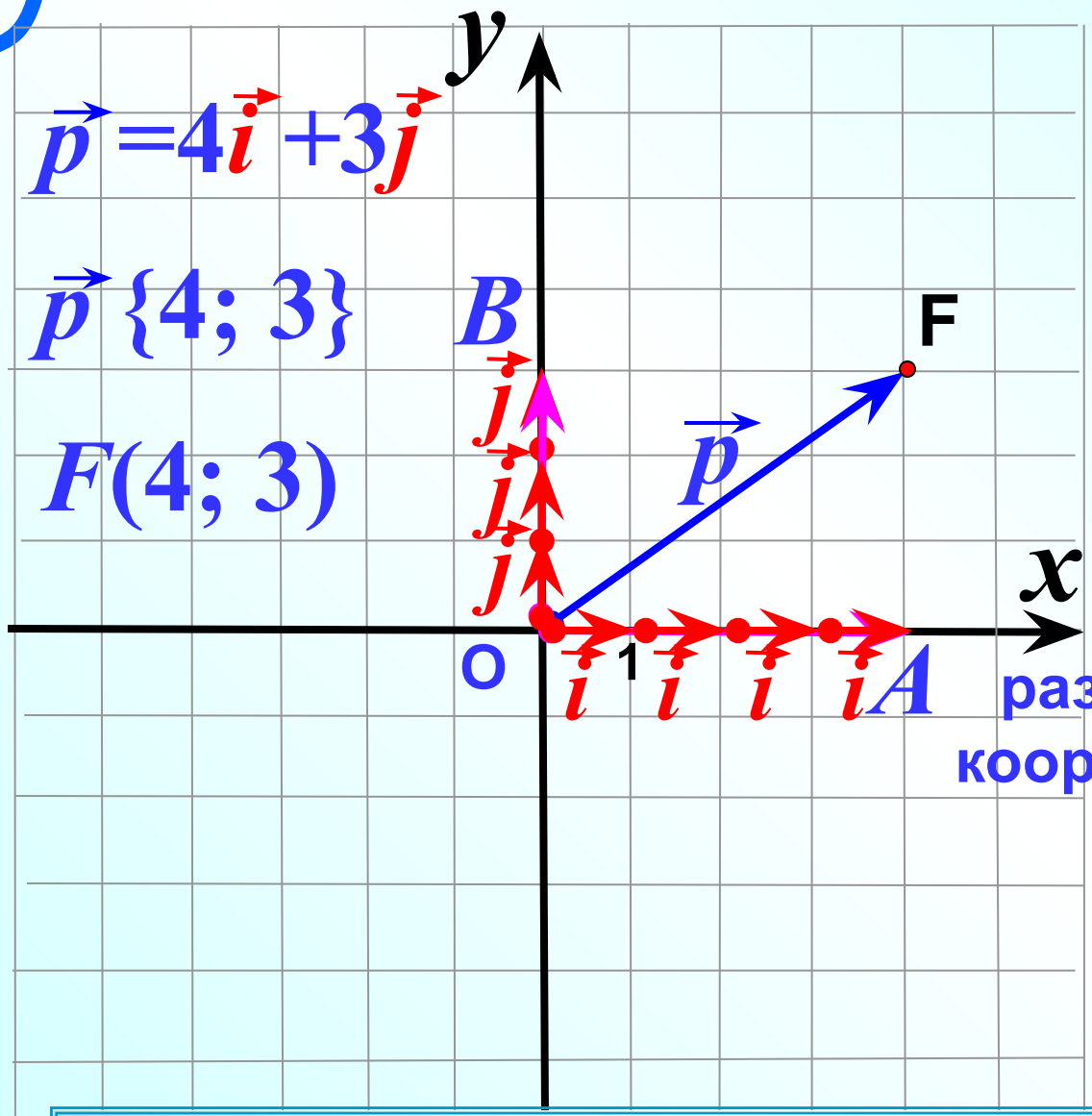

$\vec{p} = 4\vec{i} + 3\vec{j}$

$\vec{p}\{4; 3\}$

$F(4; 3)$

$\vec{i}$ и $\vec{j}$

координатные векторы

$|\vec{i}| = 1; \quad |\vec{j}| = 1$

$\vec{p} = x\vec{i} + y\vec{j}$

разложение вектора по координатным векторам

$\vec{p}\{x; y\}$

координаты вектора

**Координаты радиус-вектора совпадают с координатами конца вектора.**

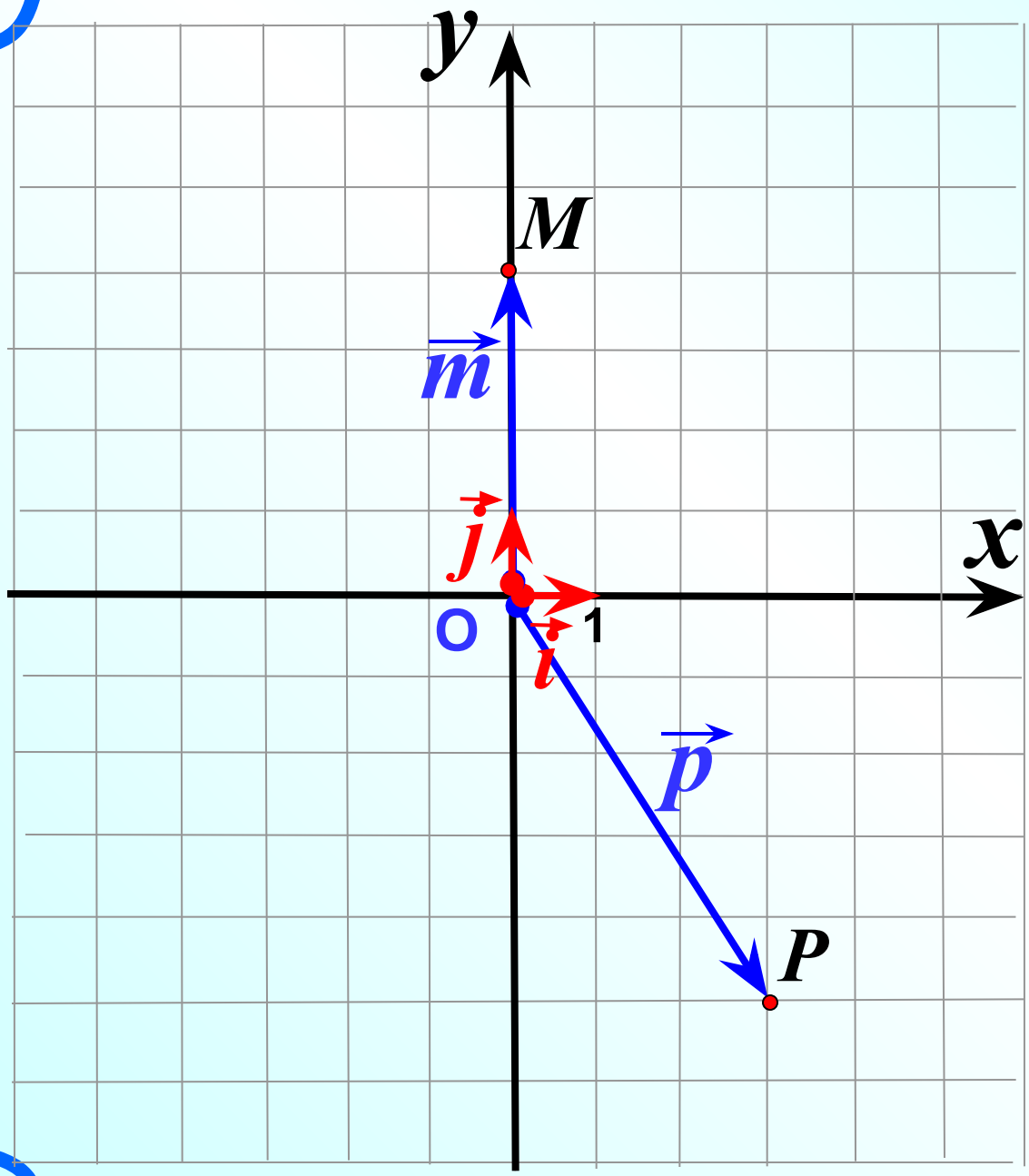


$P\,(3;-5)$

$\vec{p}\,\{3;-5\}$

$\vec{p}=3\vec{i}-5\vec{j}$

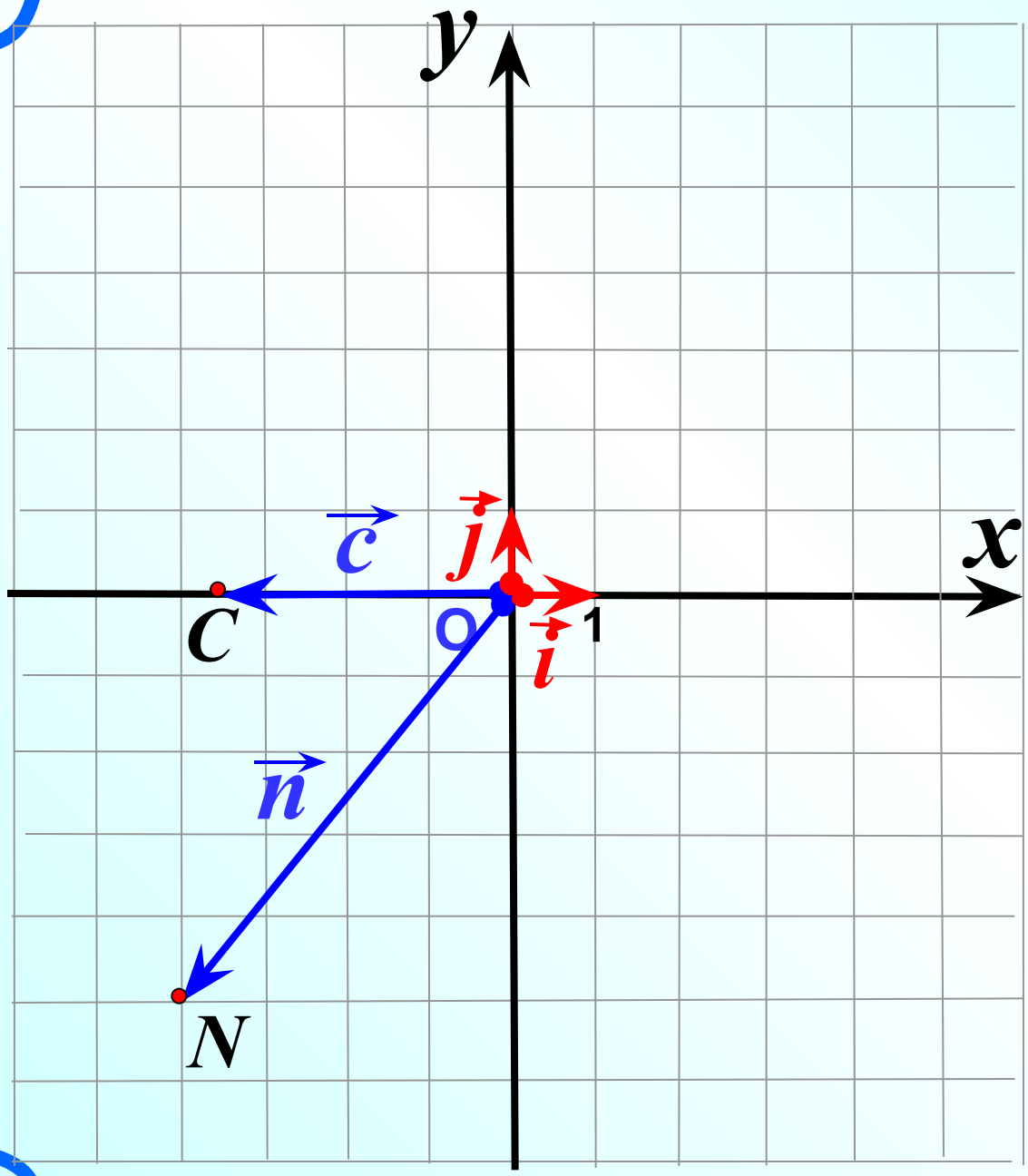

$M\,(0;4)$

$\vec{m}\{0;\,4\}$

$\vec{m}=0\vec{i}+4\vec{j}$

$\vec{m}=4\vec{j}$

$N(-4;-5)$

$\vec{n}\{-4;-5\}$

$\vec{n} = -4\vec{i} - 5\vec{j}$

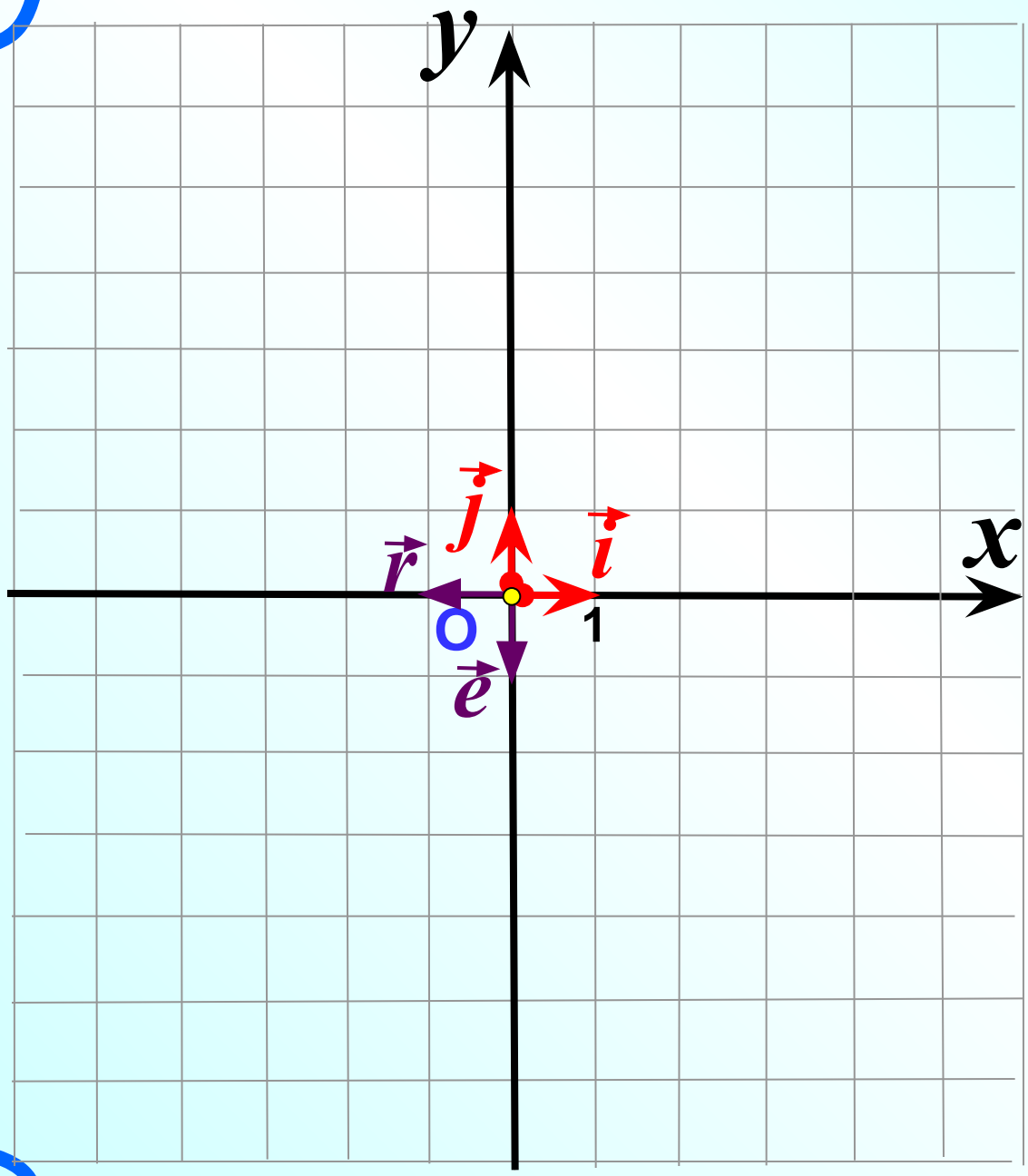

$C\ (-3{,}5;0)$

$\vec{c}\ \{-3{,}5;0\}$

$\vec{c} = -3{,}5\vec{i} + 0\vec{j}$

$\vec{c} = -3{,}5\vec{i}$

$O\ (0;\ 0)$

$\vec{0}\ \{0;0\}$

$\vec{0} = 0\vec{i} + 0\vec{j}$

$\vec{i}\ \{1;0\}$

$\vec{j}\ \{0;1\}$

$\vec{e}\ \{0;-1\}$

$\vec{r}\ \{-1;0\}$

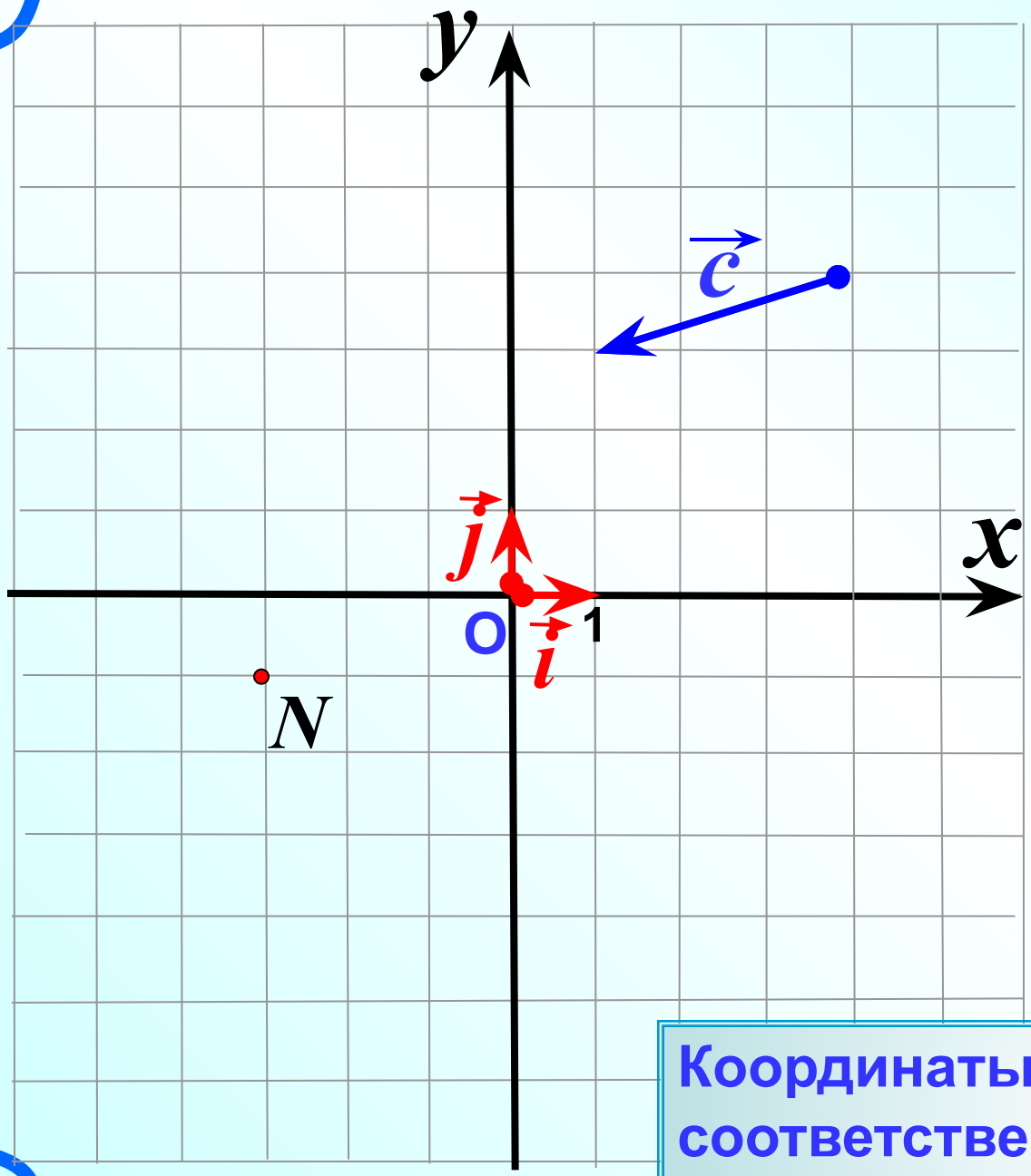


$N(-3;-1)$

$\vec{c}\{-3;-1\}$

$\vec{c} = -3\vec{i} - 1\vec{j}$

**Координаты равных векторов соответственно равны**

| Координаты вектора | Разложение вектора по координатным векторам |
|---|---|
| $\vec{a}\ \{-6;\ 9\}$ | ? $\vec{a} = -6\vec{i}+9\vec{j}$ |
| $\vec{n}\ \{-8;\ 0\}$ | ? $\vec{n} = -8\vec{i}+0\vec{j}$ |
| $\vec{c}\ \{0;\ -7\}$ | ? $\vec{c} = 0\vec{i}-7\vec{j}$ |
| $\vec{m}\{4;\ -3\}$ | ? $\vec{m} = 4\vec{i}-3\vec{j}$ |
| ? $\vec{r}\ \{-5;-8\}$ | $\vec{r} = -5\vec{i}-8\vec{j}$ |
| ? $\vec{s}\ \{-7;\ 0\}$ | $\vec{s} = -7\vec{i}+0\vec{j}$ |
| ? $\vec{e}\ \{0;\ 21\}$ | $\vec{e} = 0\vec{i}+21\vec{j}$ |
| ? $\vec{q}\ \{0;\ 0\}$ | $\vec{q} = 0\vec{i}+0\vec{j}$ |

| Координаты вектора | Разложение вектора по координатным векторам |
|---|---|
| $\vec{n}\ \{-2;\ 3\}$ | |
| $\vec{k}\ \{4;\ 2\}$ | |
| $\vec{m}\ \{3;\ -0{,}5\}$ | |
| $\vec{d}\{0;\ -5\}$ | |
| | $\vec{a} = -4\vec{i} + 4\vec{j}$ |
| | $\vec{b} = 7\vec{j}$ |
| | $\vec{c} = -5\vec{i}$ |
| | $\vec{x} = 7\vec{i} - 7\vec{j}$ |

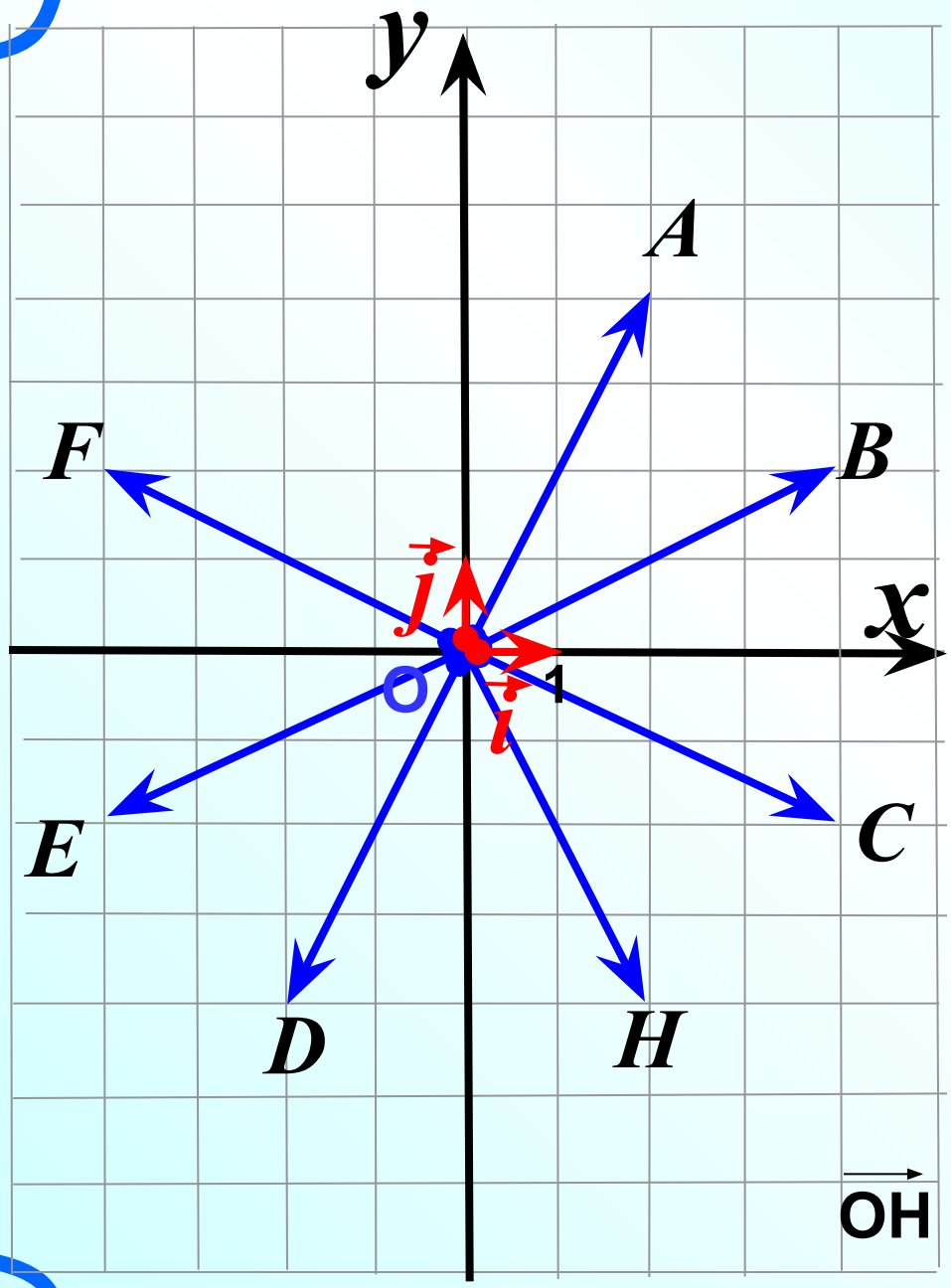


1)

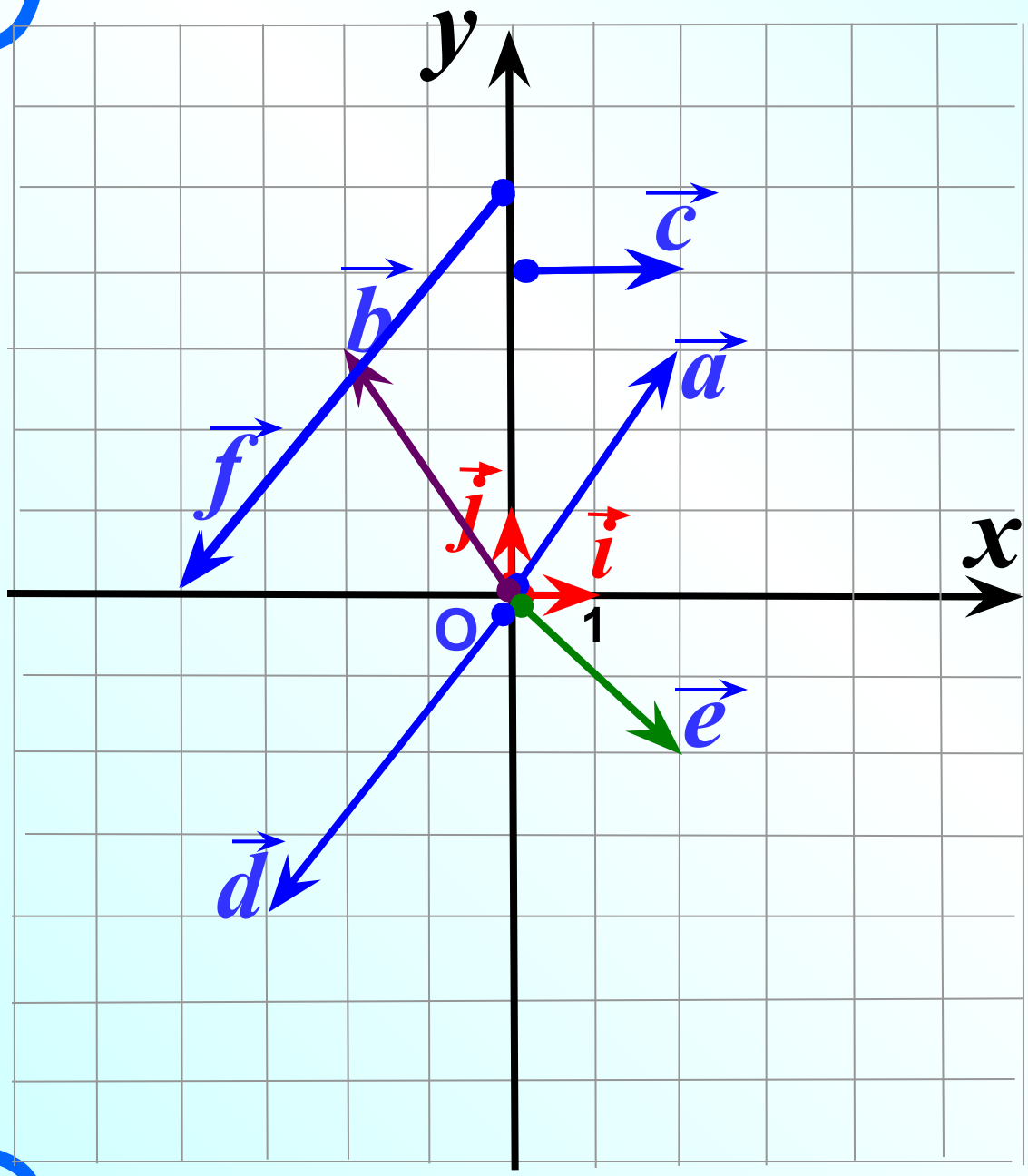

Какой из данных векторов равен вектору

$\overrightarrow{OC} = 4\vec{i} - 2\vec{j}$

2) Напишите разложение вектора $\overrightarrow{OE} = -4\vec{i} - 2\vec{j}$ по координатным векторам

$\vec{i}$ и $\vec{j}$

3) Найдите координаты вектора $\overrightarrow{OA}$ $\{2;4\}$

4) Какой вектор имеет координаты $\overrightarrow{OF} = \{-4;2\}$

5) Отложите от т.О вектор с координатами $\{2;-4\}$

## № 918

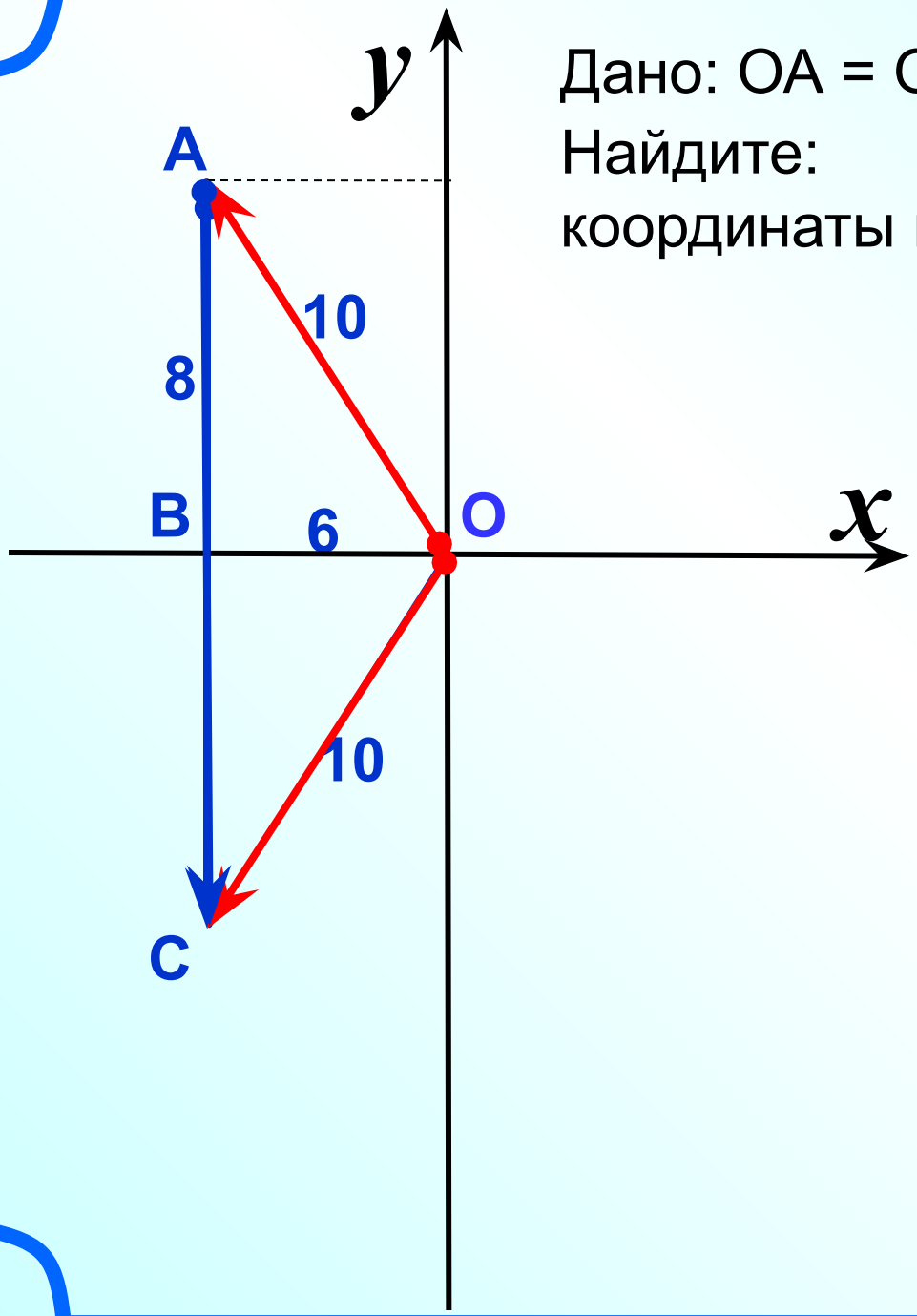

Разложите векторы по координатным векторам $\vec{i}$ и $\vec{j}$ и найдите их координаты.

Дано: OA = OC = 10, OB =6, CA ||O$y$.

Найдите:

координаты векторов $\overrightarrow{OA}$, $\overrightarrow{OC}$, $\overrightarrow{AC}$.

$\overrightarrow{OA}\{-6; 8\}$

$\overrightarrow{OC}\{-6;-8\}$

$\overrightarrow{AC}\{0;-16\}$

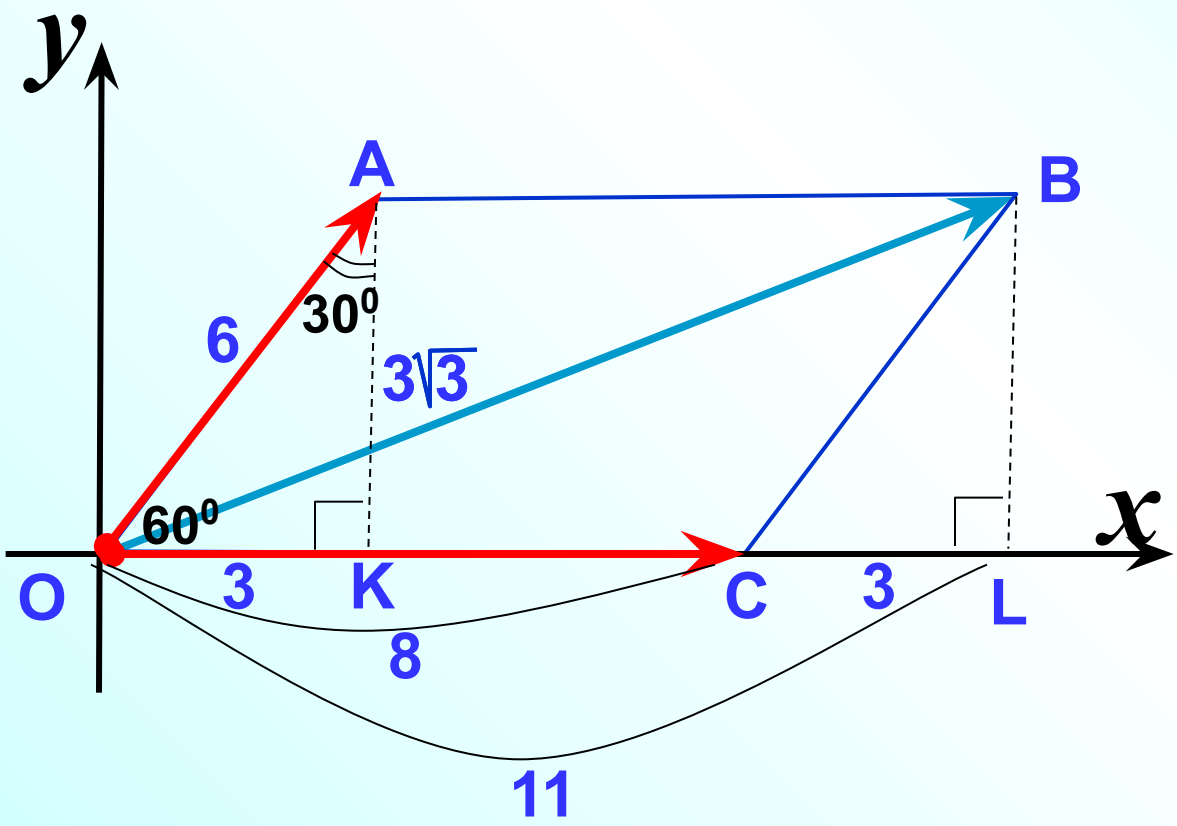

Дано: OABC – параллелограмм, OA = 6, OC = 8, $\angle AOC = 60^0$. Разложите векторы $\overrightarrow{OC}$, $\overrightarrow{OA}$, $\overrightarrow{OB}$ по координатным векторам $\vec{i}$ и $\vec{j}$.

$\overrightarrow{OC}\{8; 0\}$

$\overrightarrow{OC} = 8\vec{i}$

$\overrightarrow{OA}\{3; 3\sqrt{3}\}$

$\overrightarrow{OA} = 3\vec{i} + 3\sqrt{3}\,\vec{j}$

$\overrightarrow{OB}\{11; 3\sqrt{3}\}$

$\overrightarrow{OB} = 11\vec{i} + 3\sqrt{3}\vec{j}$

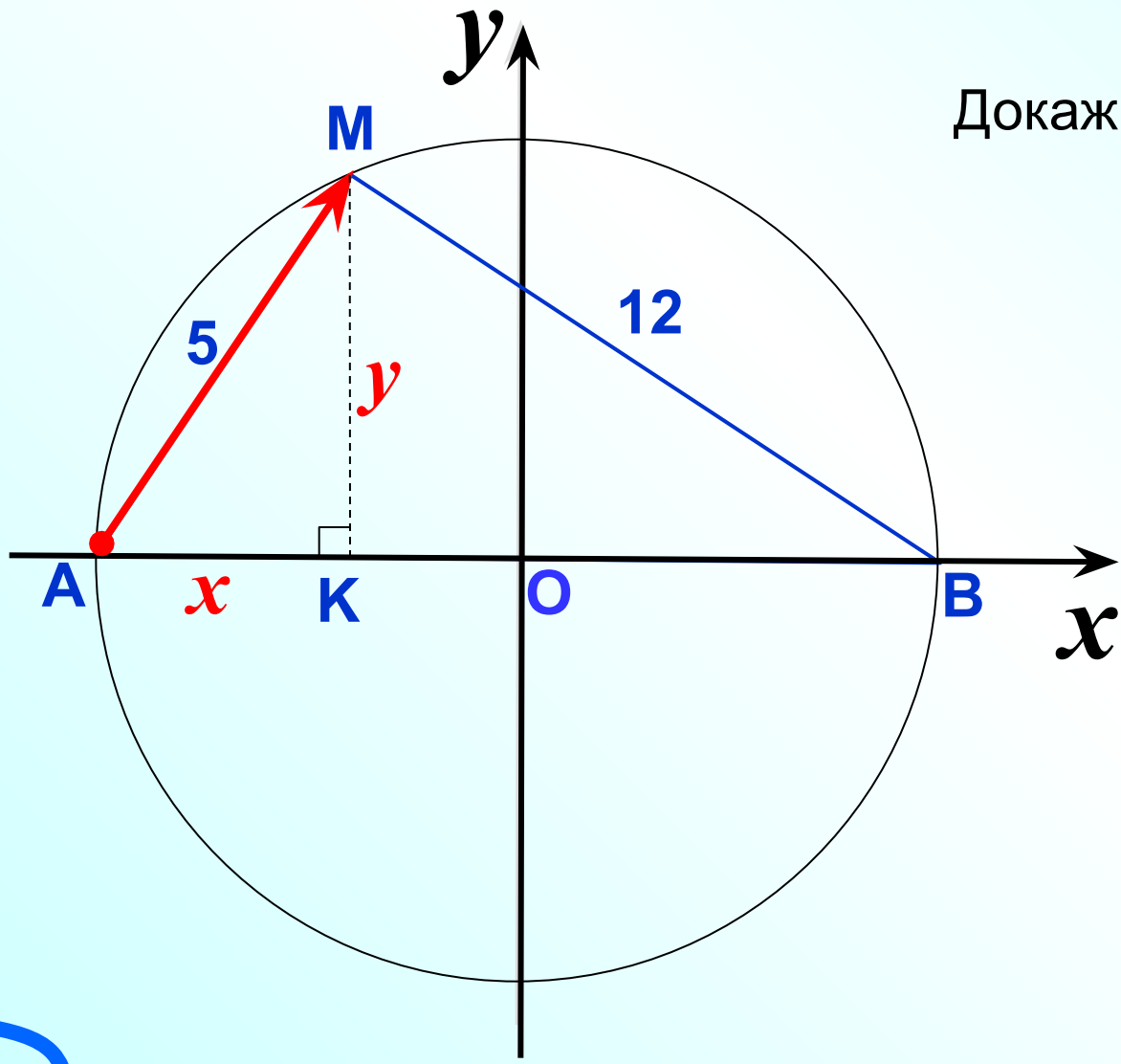

На рисунке AM=5, MB=12. Разложите вектор $\overrightarrow{AM}$ по координатным векторам $\vec{i}$ и $\vec{j}$.

Докажи, что $\angle M=90^0$.

Повторение

# Соотношения между элементами прямоугольного треугольника

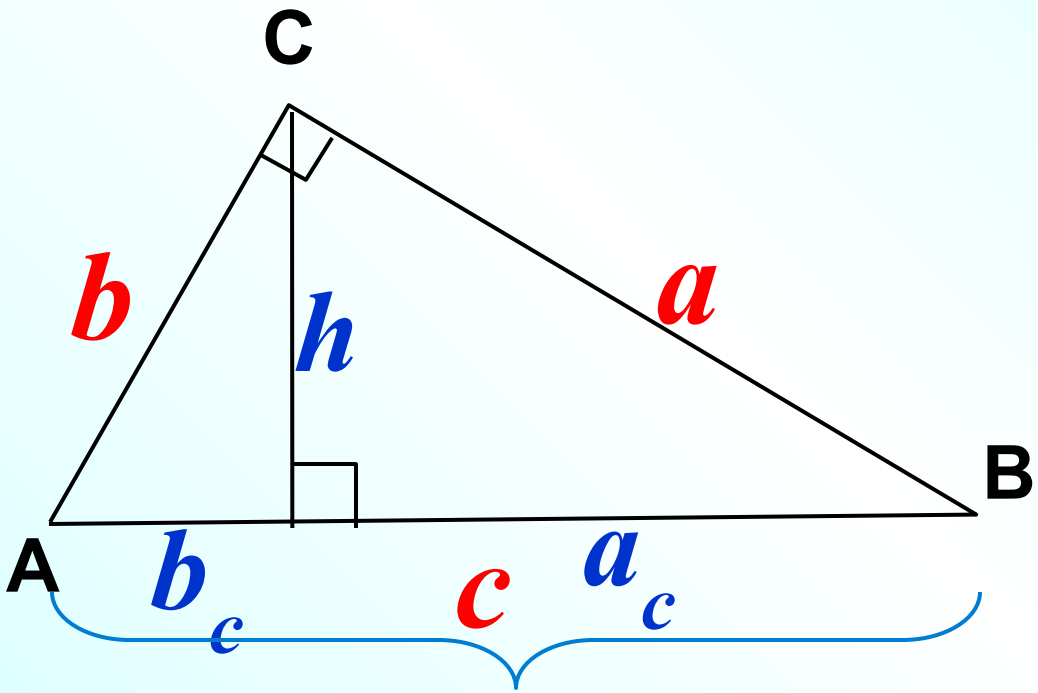


$$a^2 + b^2 = c^2$$

$$h = \sqrt{b_c \cdot a_c}$$

$$b = \sqrt{b_c \cdot c}$$

$$a = \sqrt{a_c \cdot c}$$