1. МАТЕМАТИЧЕСКИЙ ДИКТАНТ:

8, 9, 3, 7, 2, 6, 1, 5, 4

2. РАБОТА НАД РЯДОМ ЧИСЕЛ:

1, 3, 5, 6, 7, 9

Составь задачи по схемам :

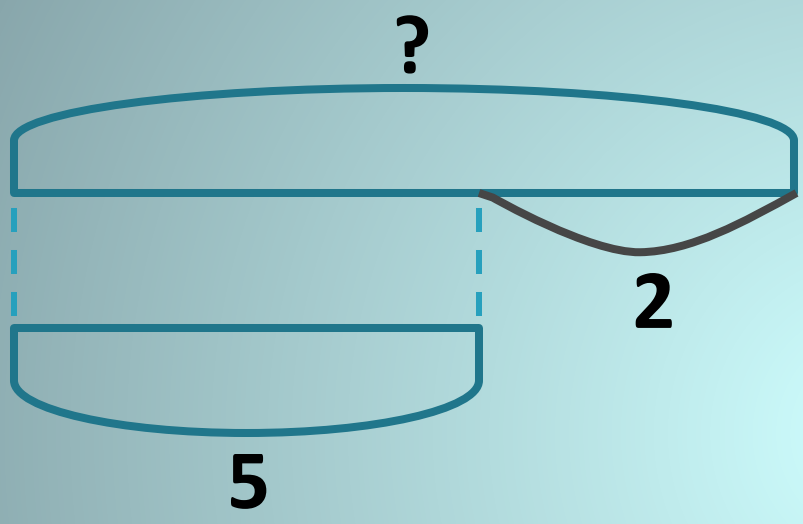

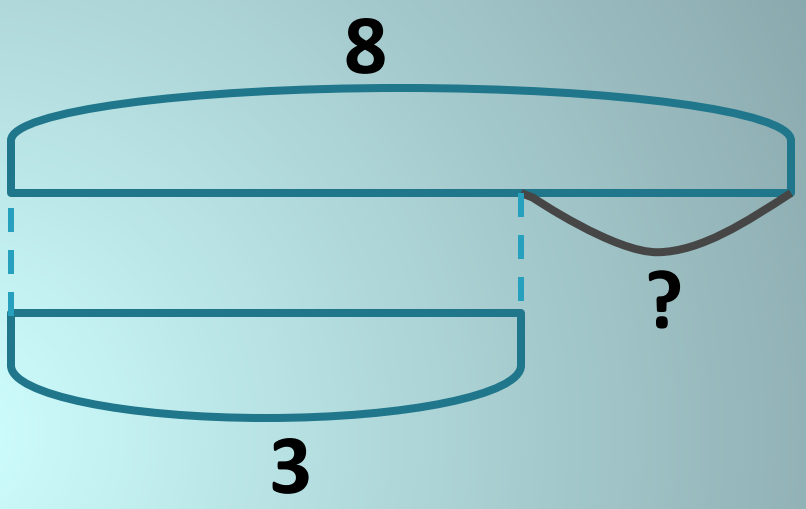

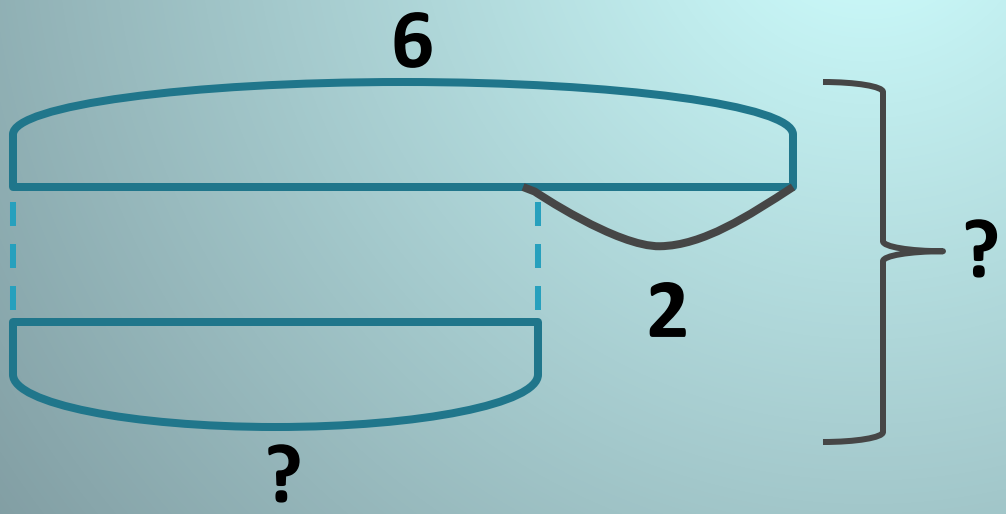

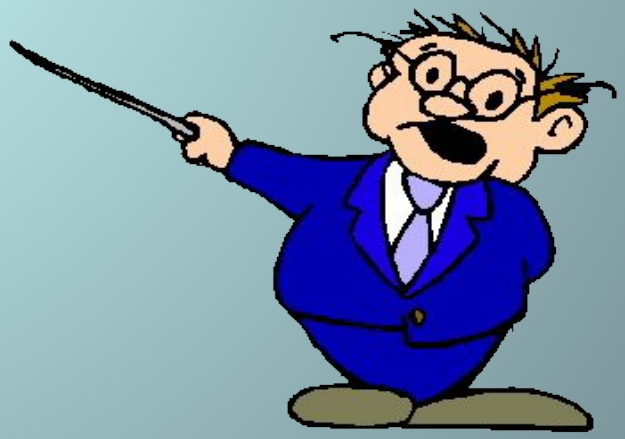

КРУГЛЫЕ ЧИСЛА

Задачи:

1) Познакомиться с записью и названием круглых чисел, с их графическими моделями ;
2) Научиться сравнивать круглые числа, складывать и вычитать;
3) Отрабатывать счёт в

№2

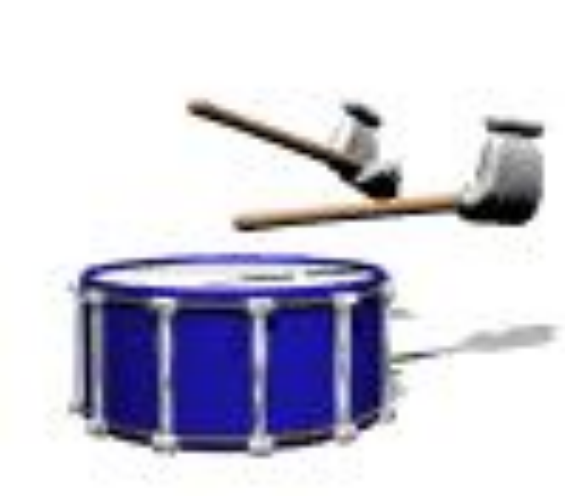

30	70	40	60	90	20	10	50	80

№ 4

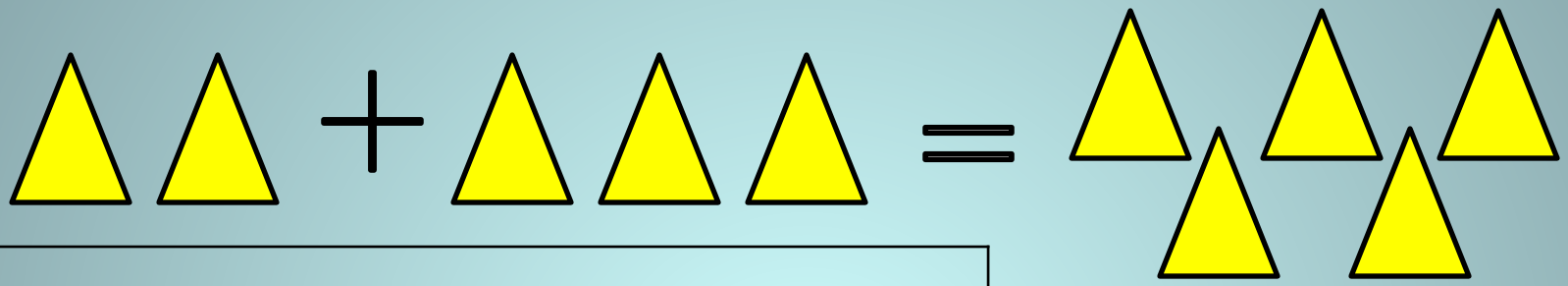

20 + 30 = 50

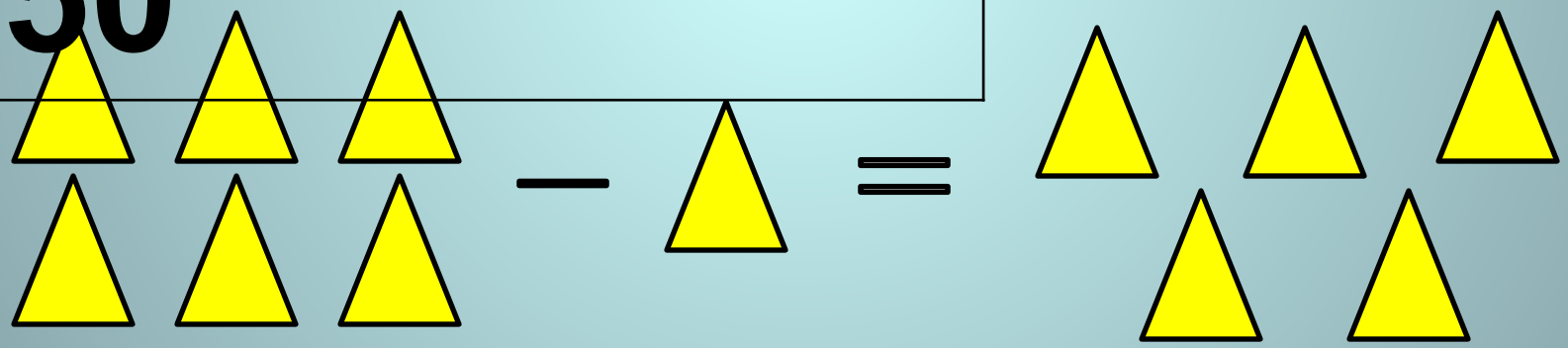

60 - 10 = 50

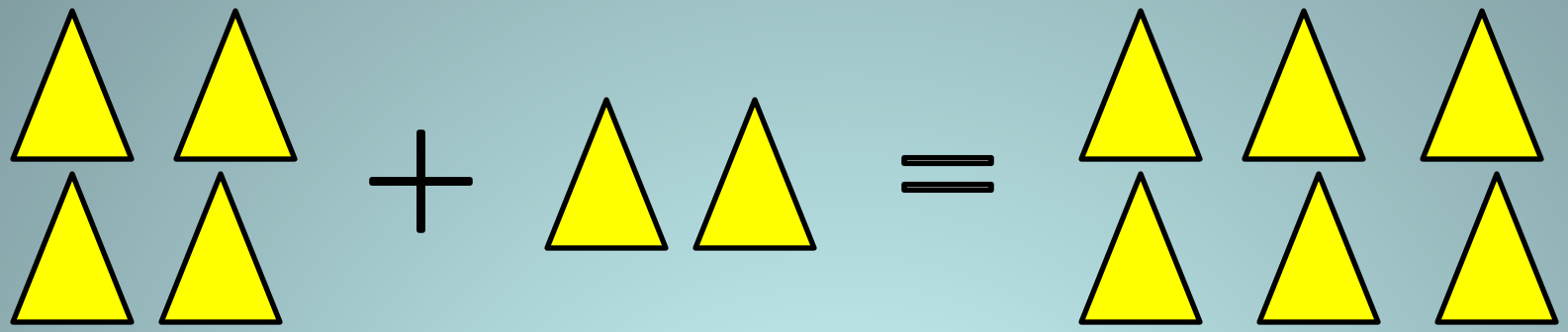

40 + 20 = 60

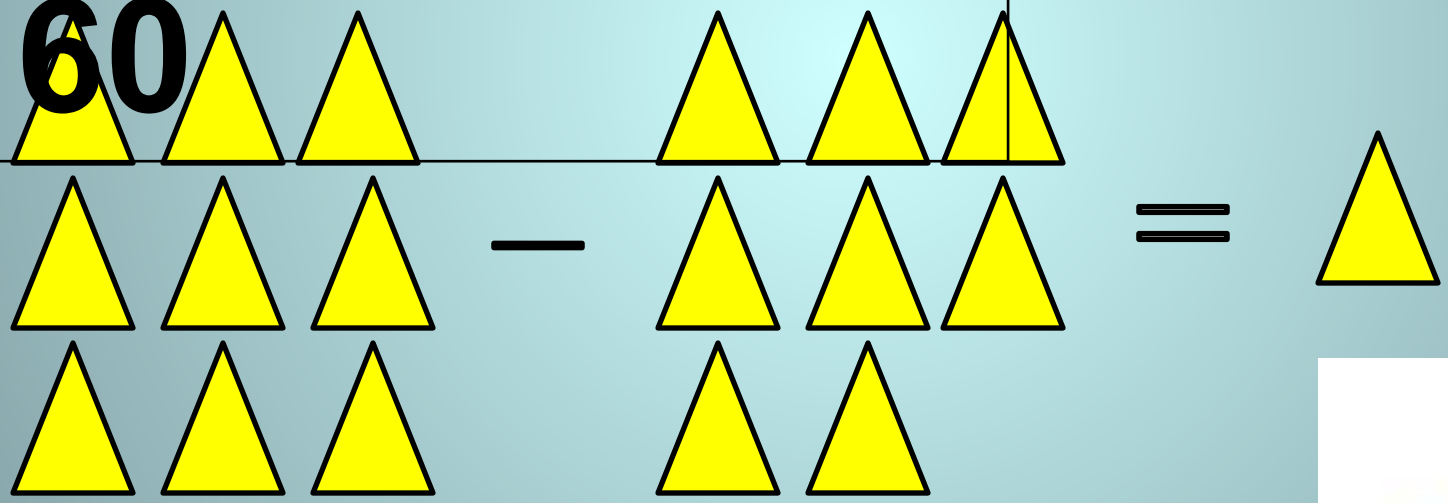

90 -

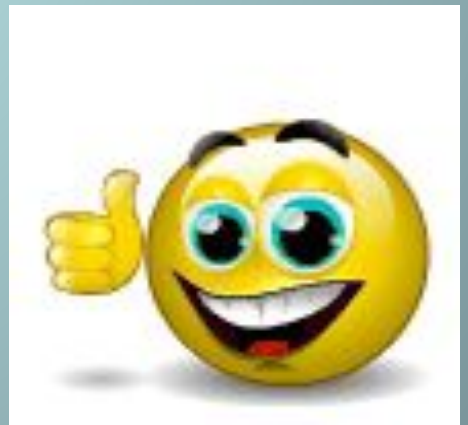

80 = 10

№ 3

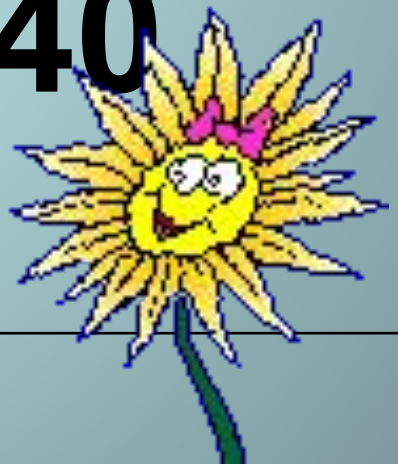

30<80 60>20 50>7

0<60

30>10 40<70 6>40

90<0

№5

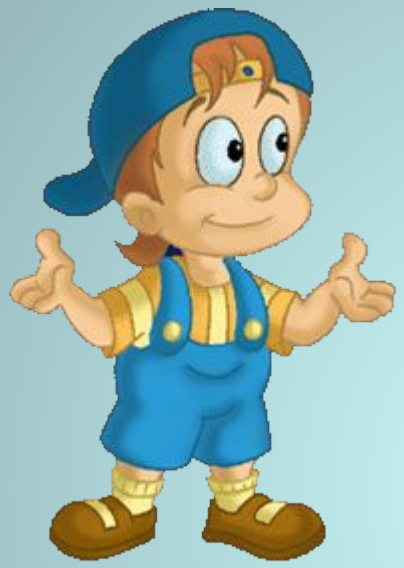

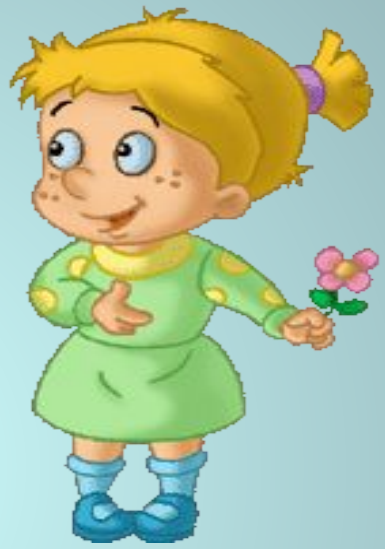

40 30

?

40 + 30 = 70 (д.)

Ответ: 70 детей.

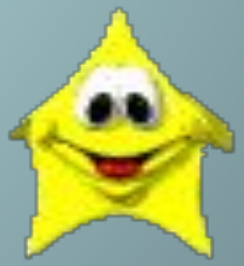

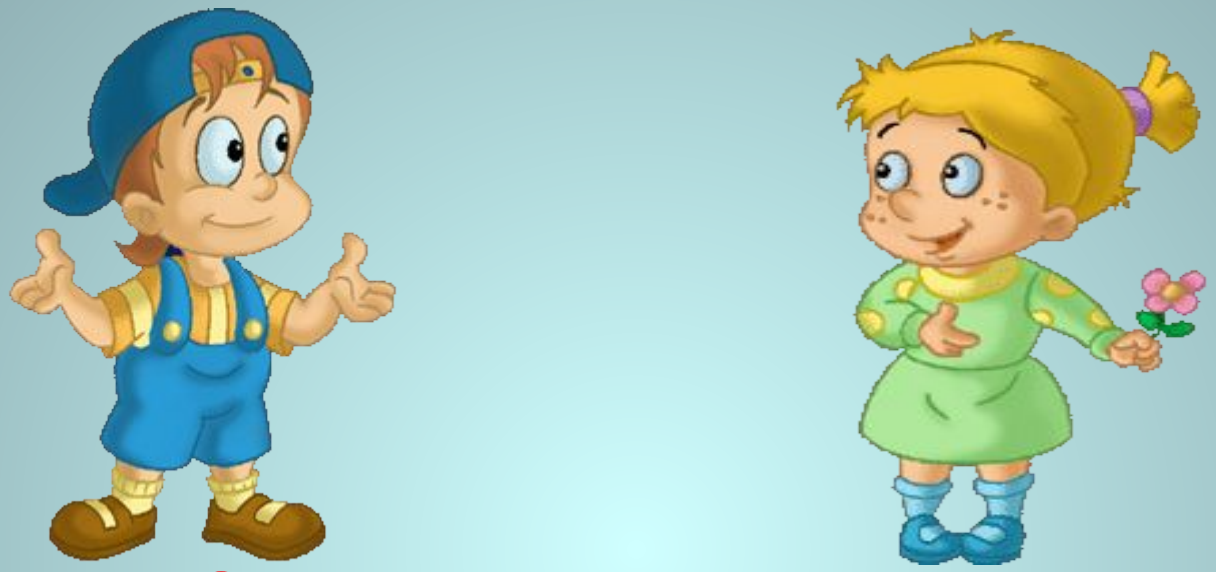

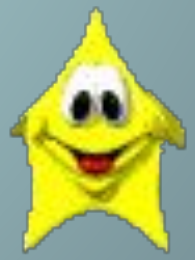

40 30

на ? >

40 – 30 = 10 (м.)

Ответ: на 10 мальчиков больше.