КРУГОВЫЕ ДИАГРАММЫ

5 класс

Кондратьева А.А.
МАОУ СОШ №1 г.Ивделя

Задача.

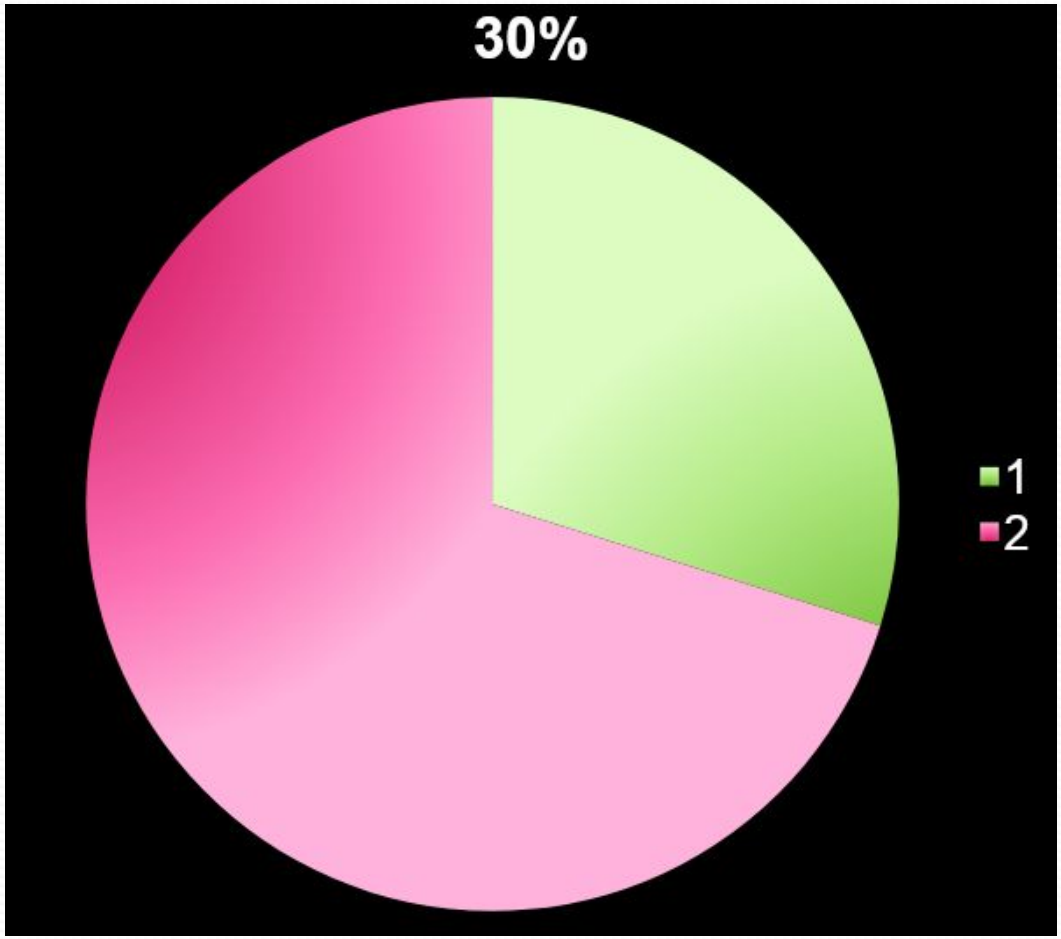

- Магнитный железняк содержит 70% чистого железа, а остальная часть руды – пустая порода. Изобразить наглядно.
- Решение: В круге 180°+180°=360°
- 70%-закрасим
- 100%-70%=30%-не закрасим
- 360 : 100 · 30=108°
- Строим угол 108°

Получилась круговая диаграмма. Лучи, которые строили называются радиусами.

Задача. Площади океанов.

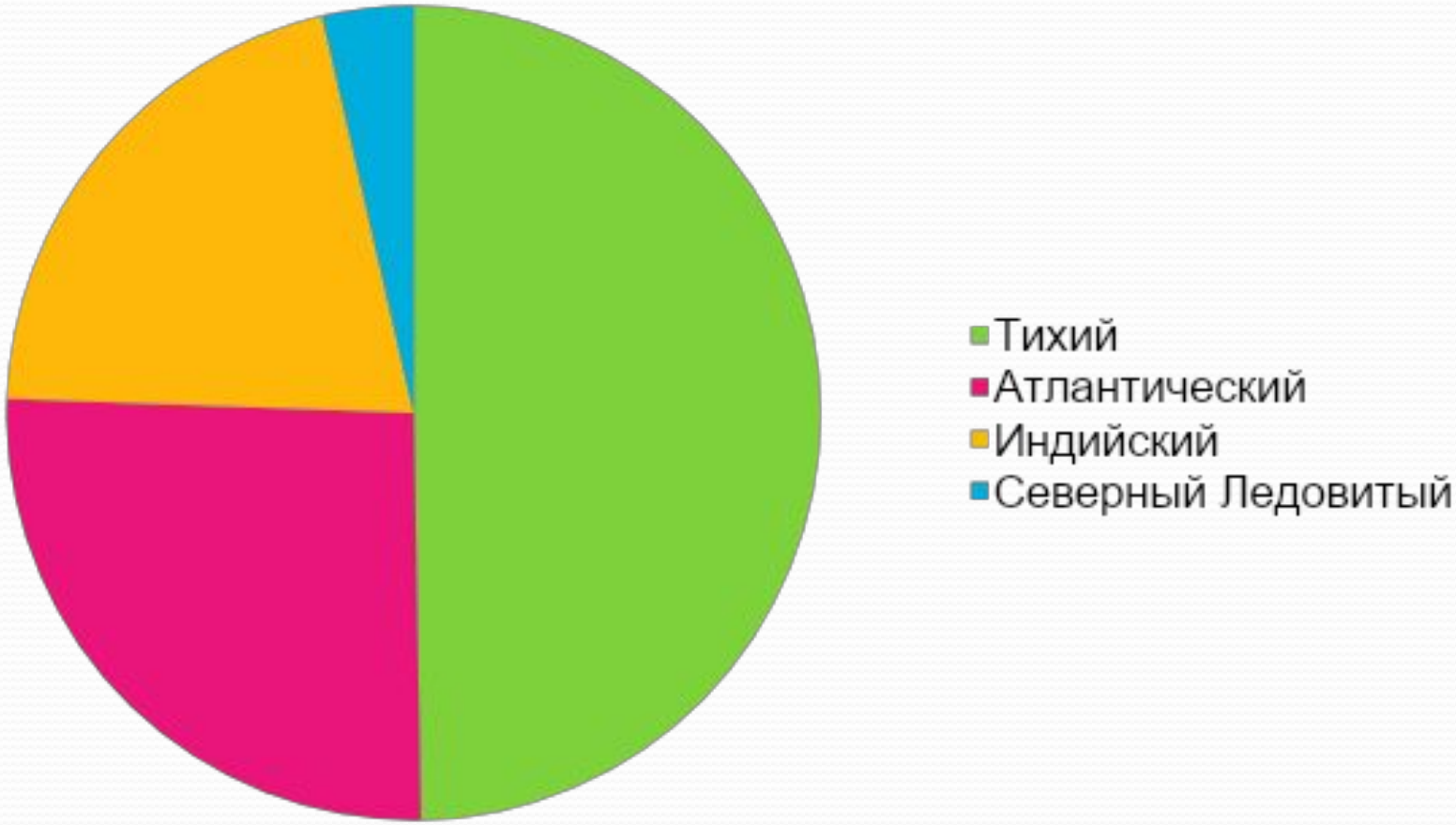

- Тихий океан – 179 млн.км^2
- Атлантический – 93 млн.км^2
- Индийский – 75 млн.км^2
- Северный Ледовитый – 13 млн.км^2
- Решение: 179+93+75+13=360

Значит 1 млн.км^2 = 1°

Площади океанов

Выполнить в классе:

- **№ 169**

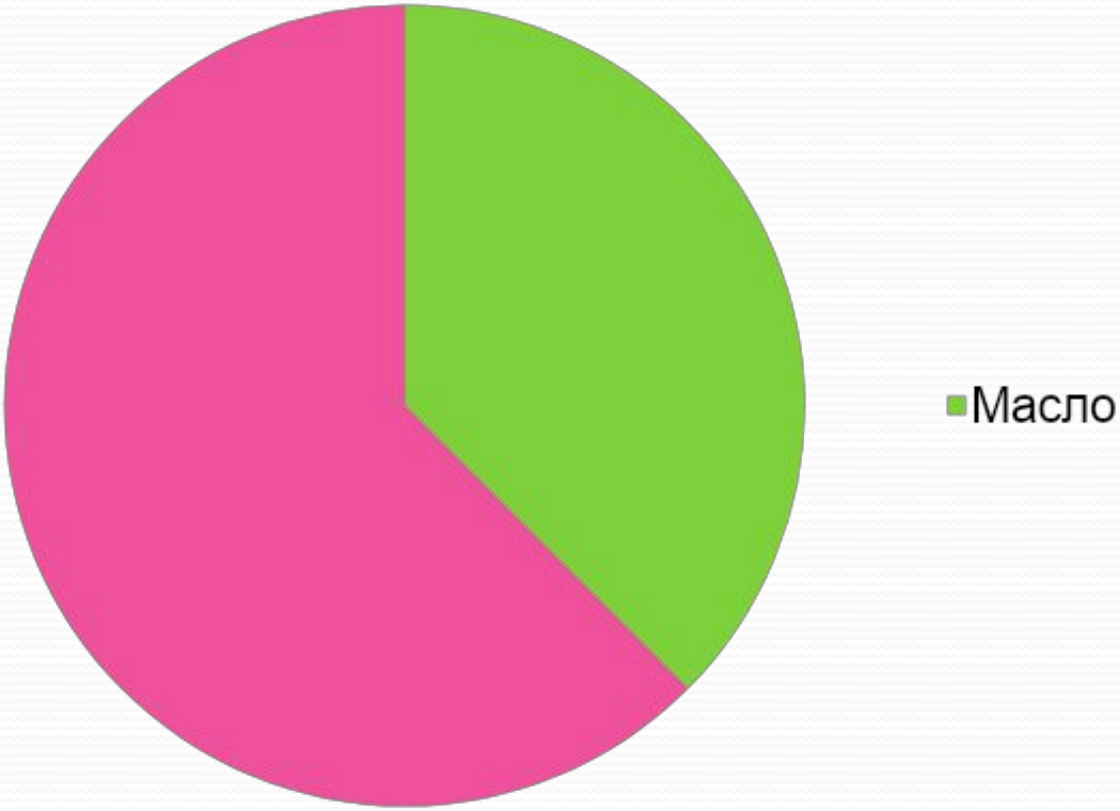

3. Решение: 360°: 8 · 3 = 135°

- № 169

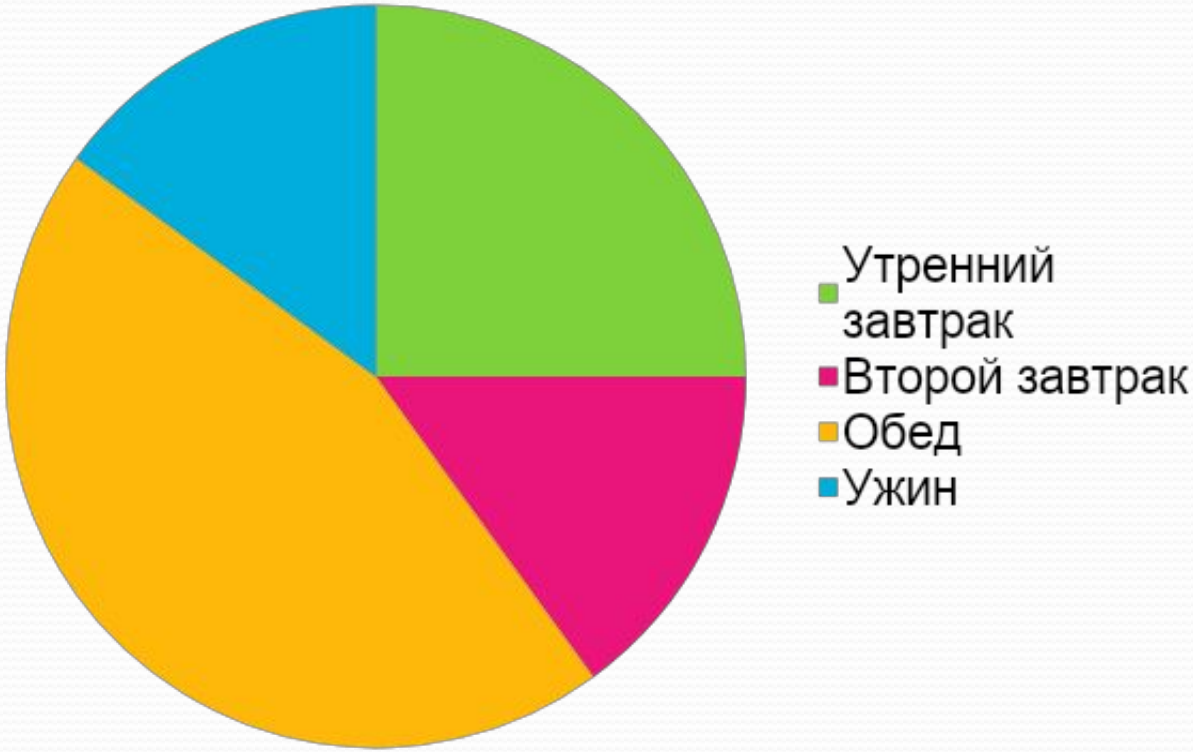

5 Решение:

1)360° : 100 · 25 = 90°- утренний завтрак

2)360° : 100 · 15 = 54°- второй завтрак

3)360° : 100 · 45 = 162°- обед

4)360° : 100 · 15 = 54°- ужин

Повторение.

- № 1701

а)180-65=115

б)90-20=70

в)180-60-50=70

г)180-140=40 - ∠BOD

120-40=80

Домашнее задание:

- **п. 41-43. № 1706, 1707, 1708**
- **Подготовится к контрольной работе**
- **Прочитать об истории развития геометрии**

с. 259