Урок математики
2 класс

учебник «Математика в 2-х частях» М.И. Моро, М.И. Бантова и др.

Тема. Квадрат

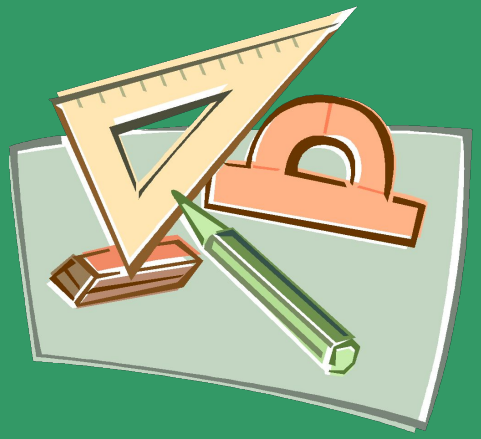

Крылова Ольга Николаевна
учитель начальных классов
МОУ СОШ №2 г. Салехард

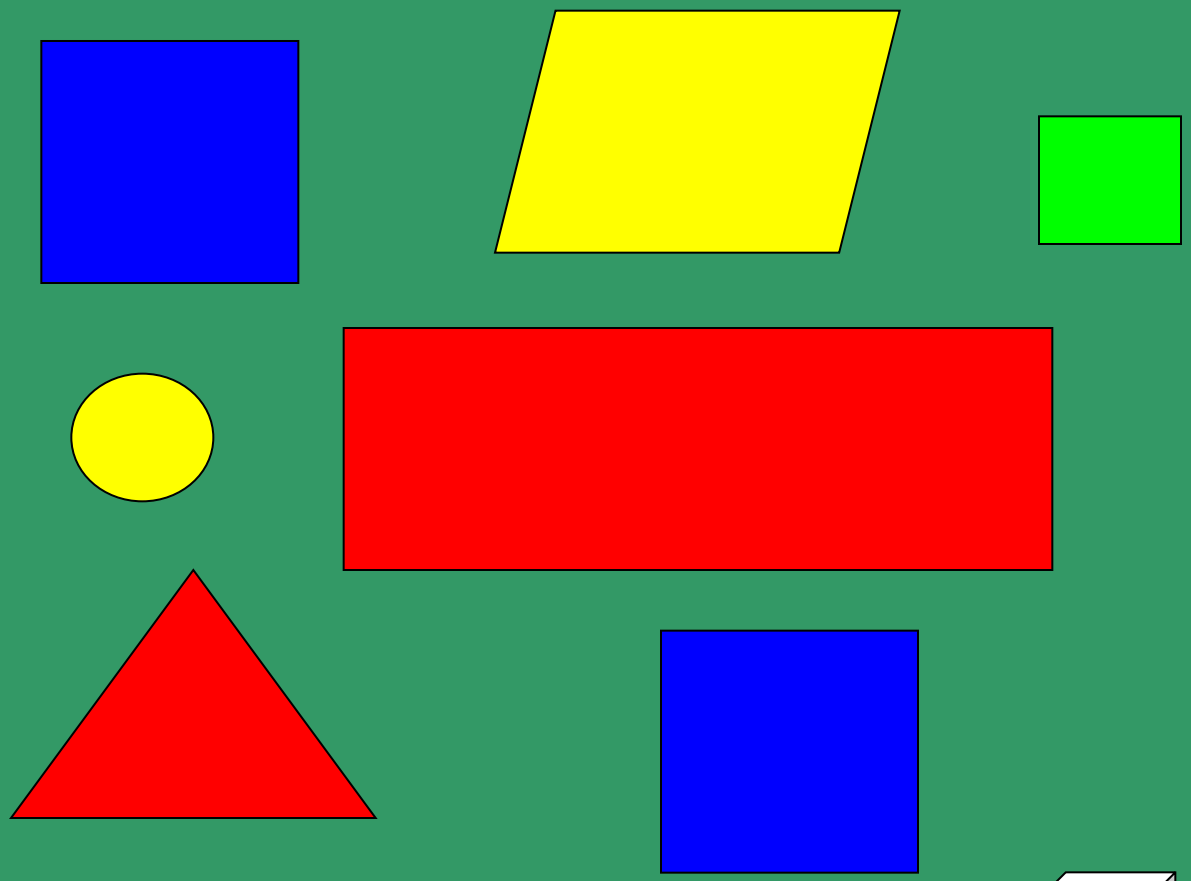

Распределите геометрические фигуры на группы.

По цвету

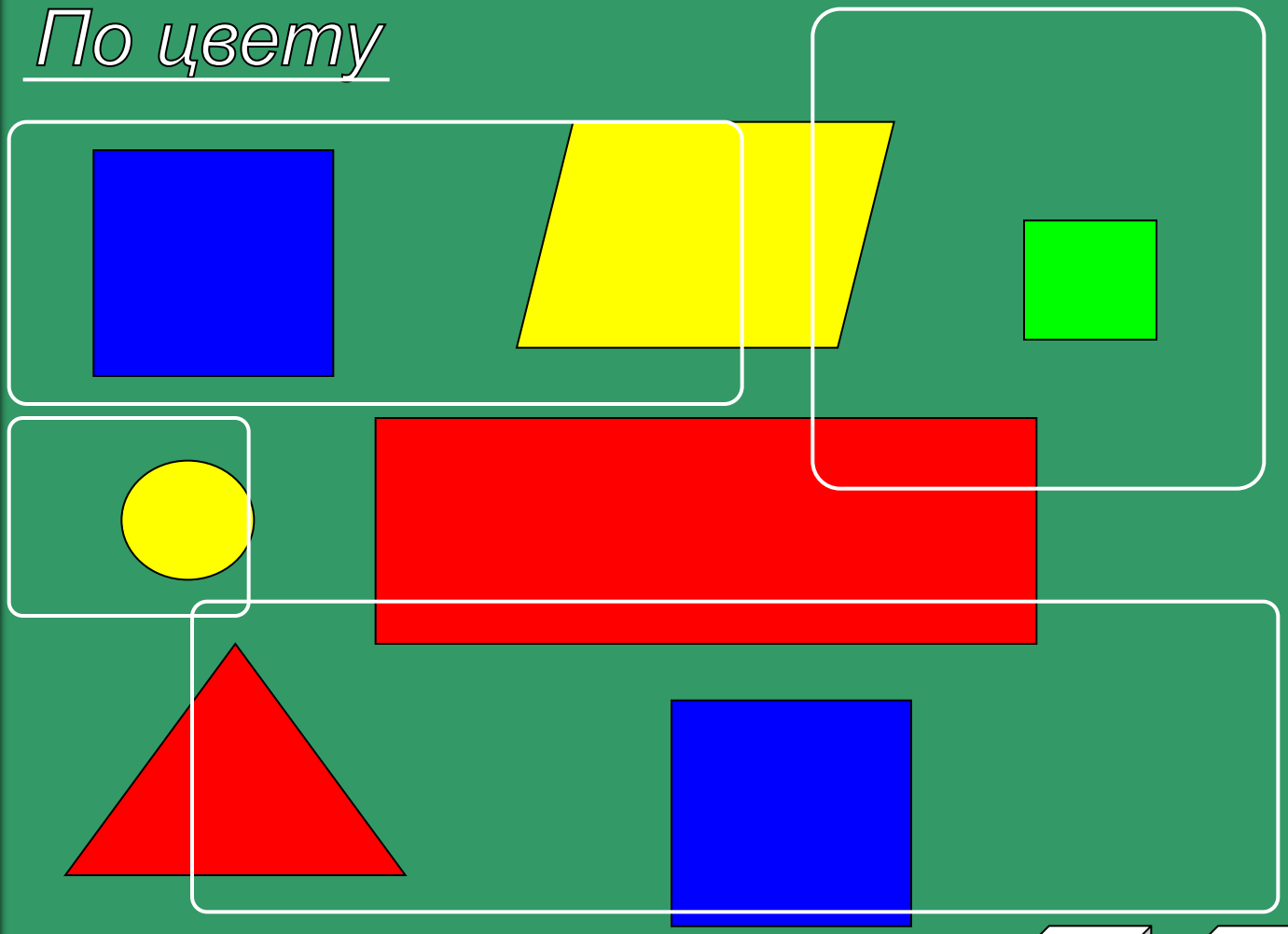

По форме

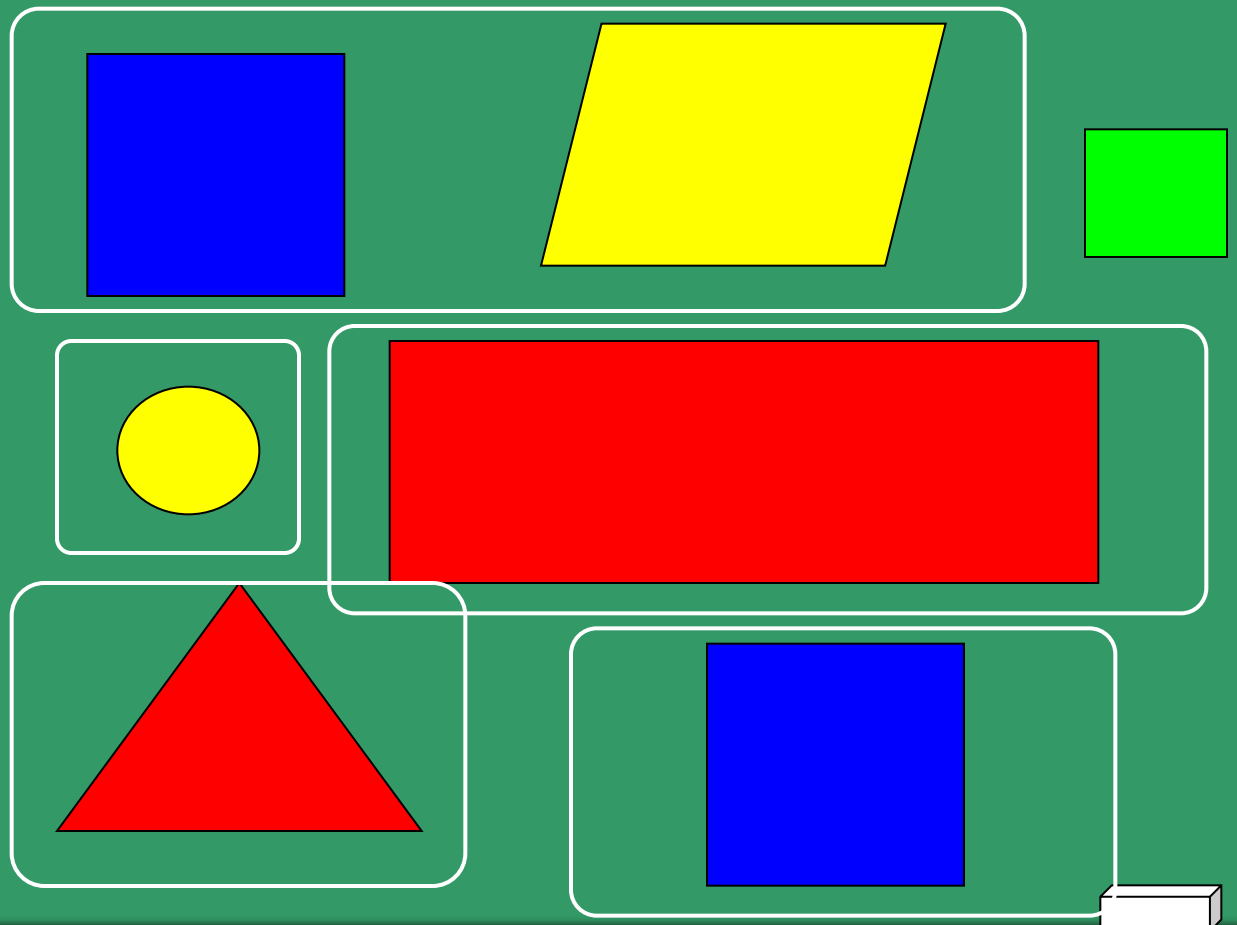

По размеру

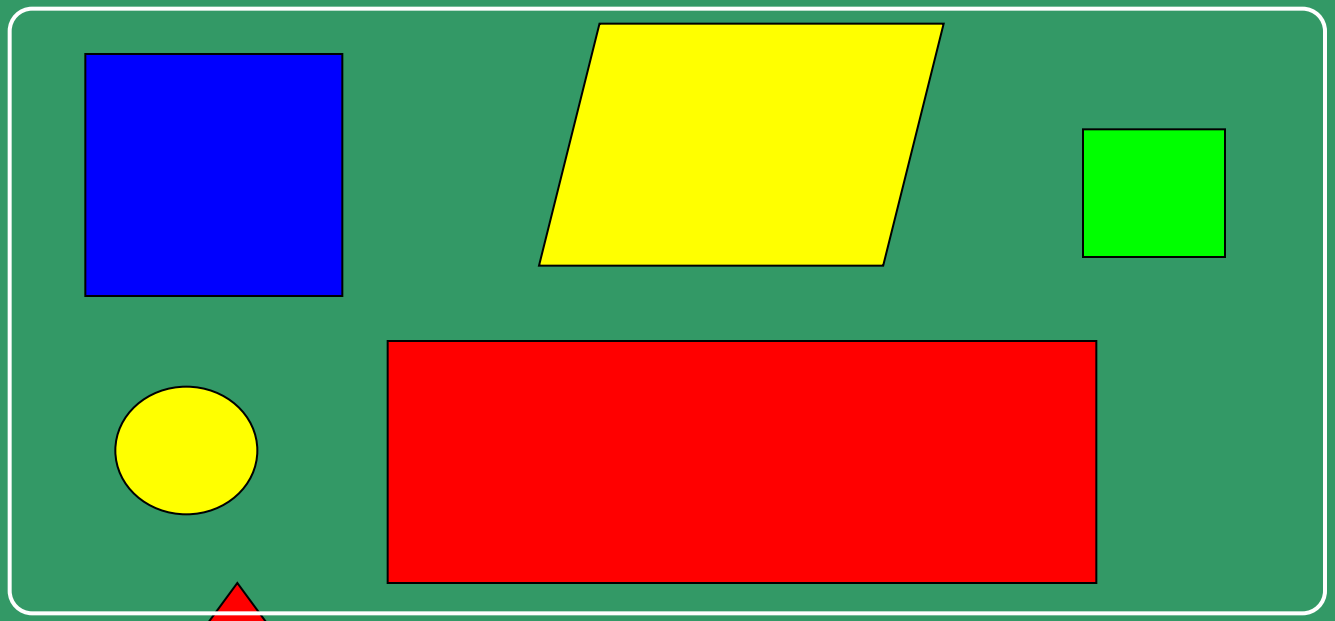

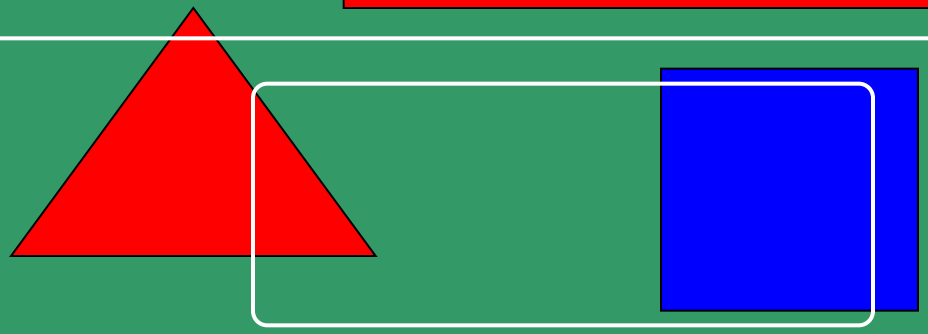

По наличию углов

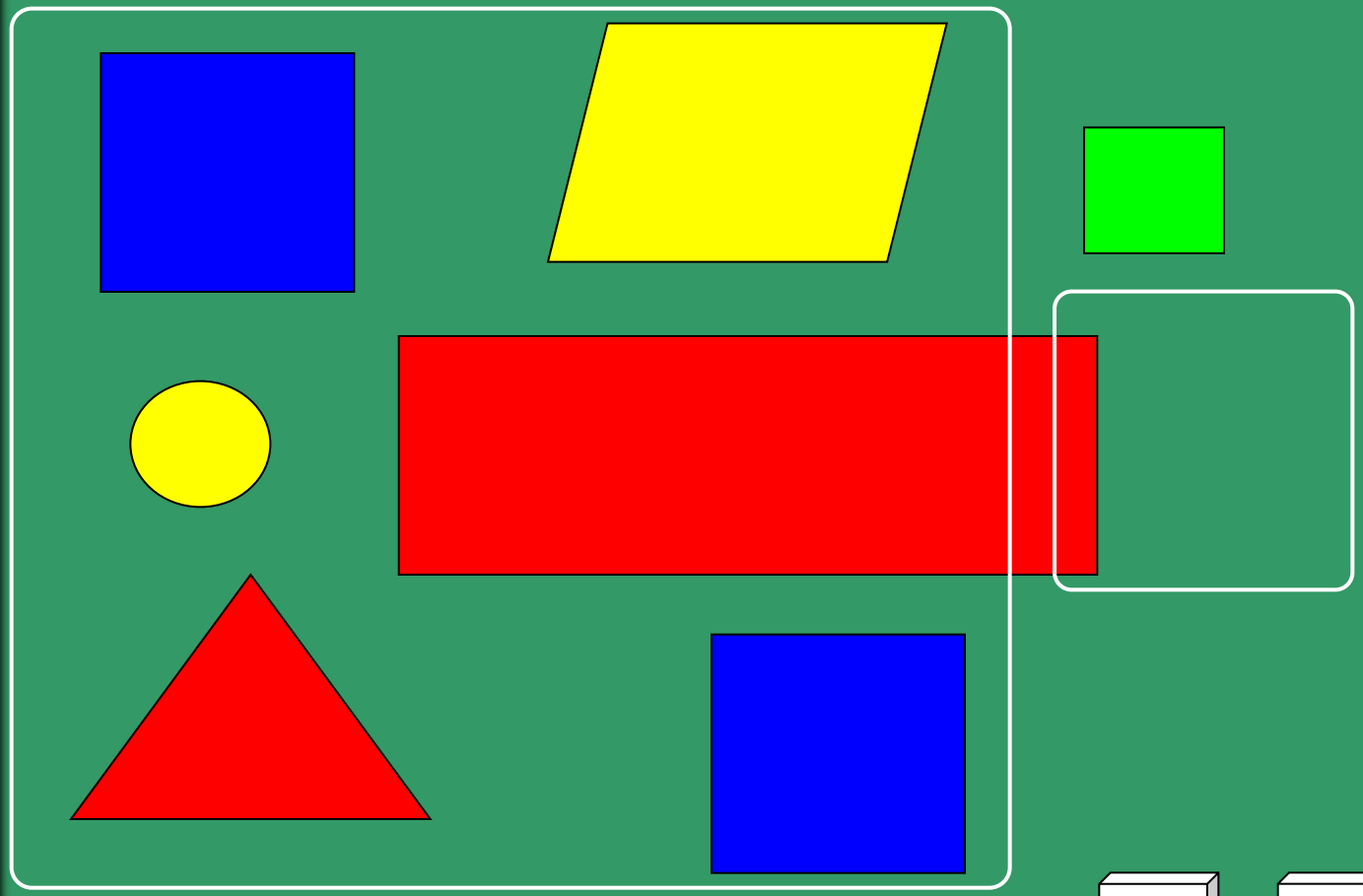

Начертить квадрат со стороной 9 см. Найти его периметр.

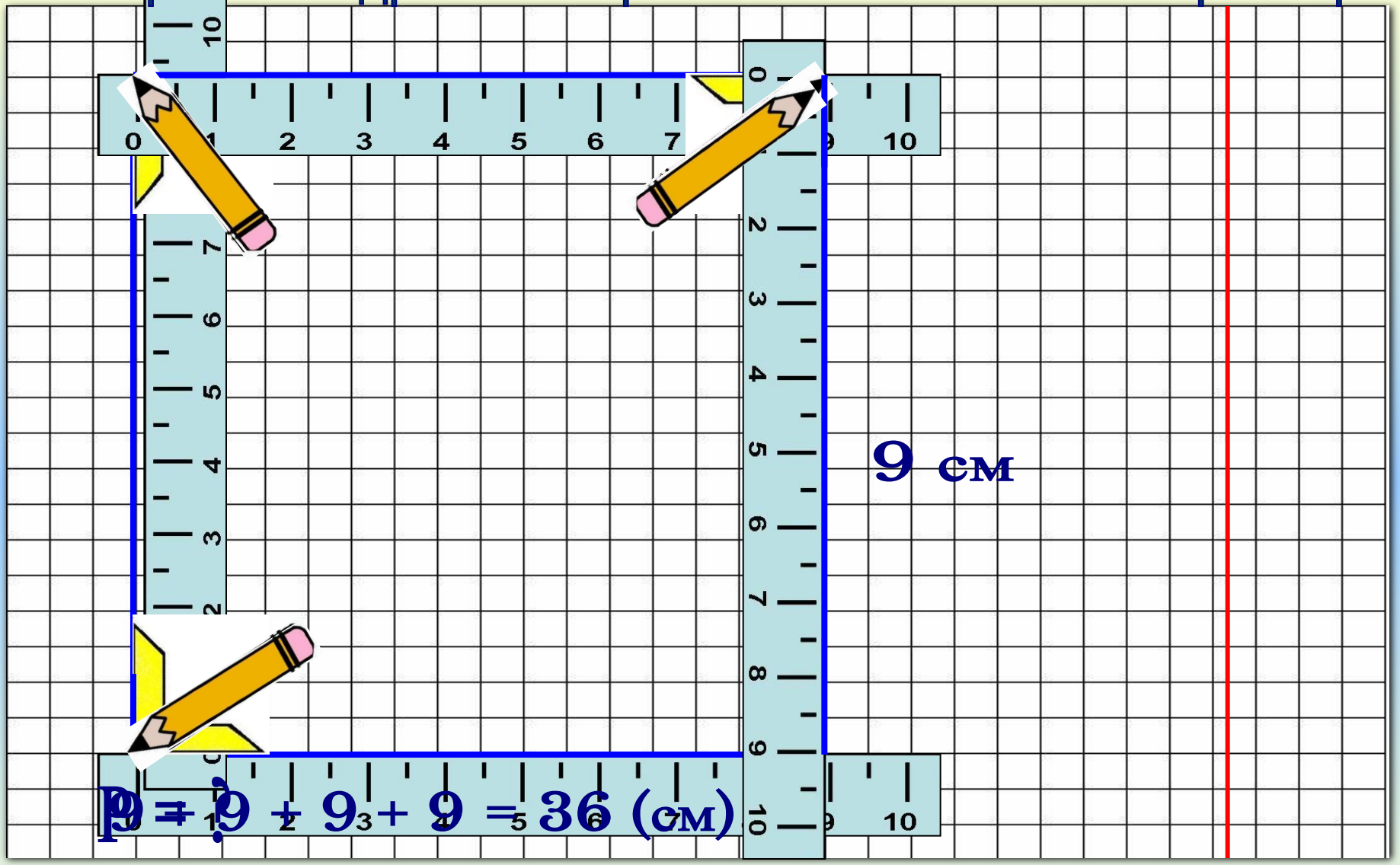

P = 9 + 9 + 9 + 9 = 36 (см)

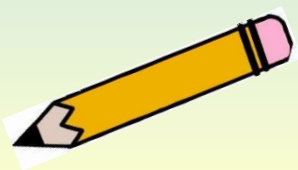

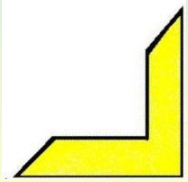

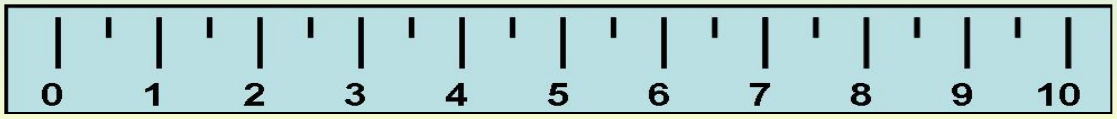

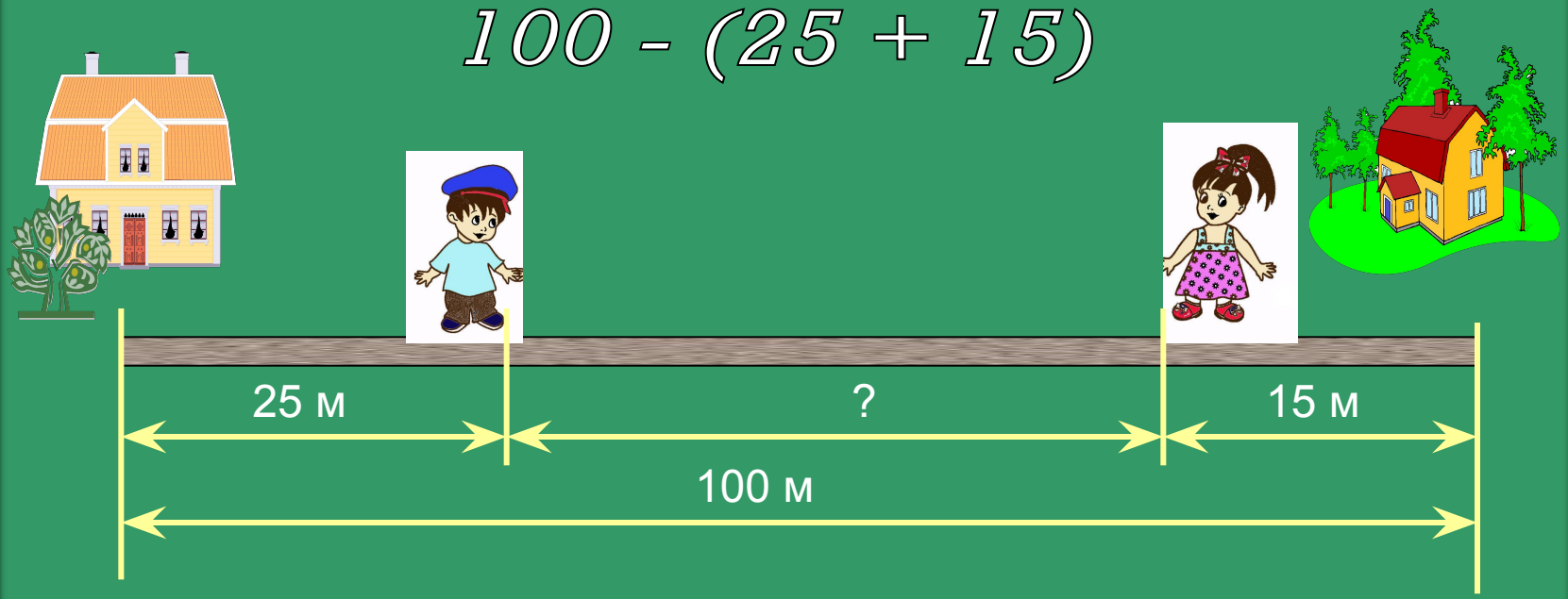

Составьте задачу по выражению и решите её.

100 - (25 + 15)

100 - (25 + 15)= 65 (м)

Ответ: 65 м между детьми.

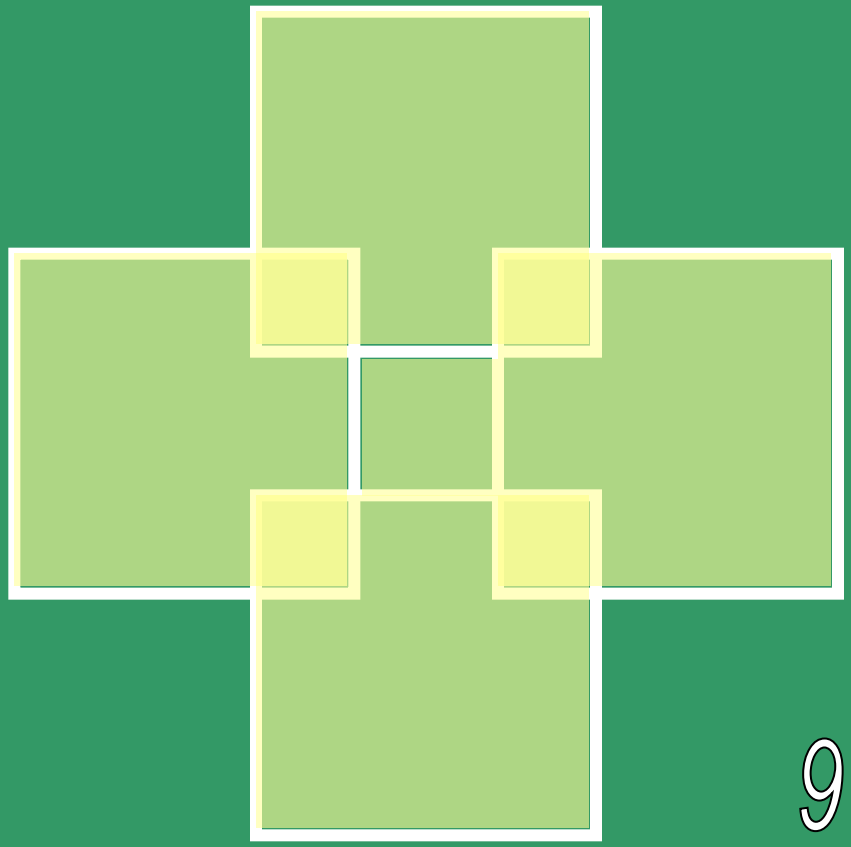

Сколько квадратов изображено на рисунке?

9 квадратов

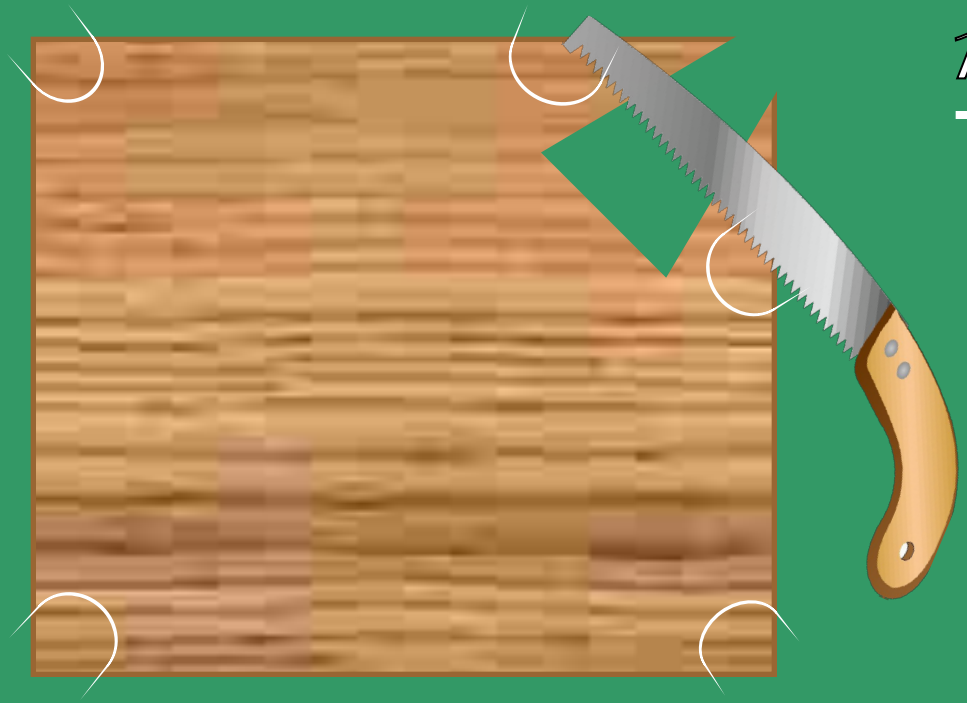

У крышки квадратного стола 4 угла.
Сколько станет углов, если 1 угол отпилить?

1 вариант

5 углов

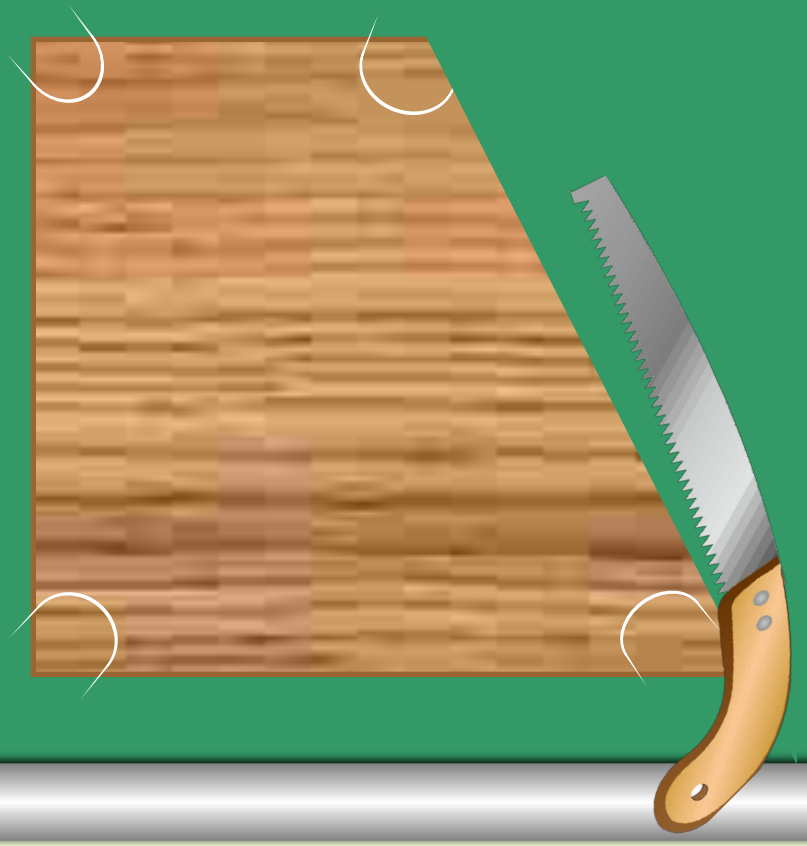

У крышки квадратного стола 4 угла.
Сколько станет углов, если 1 угол отпилить?

2 вариант

4 угла

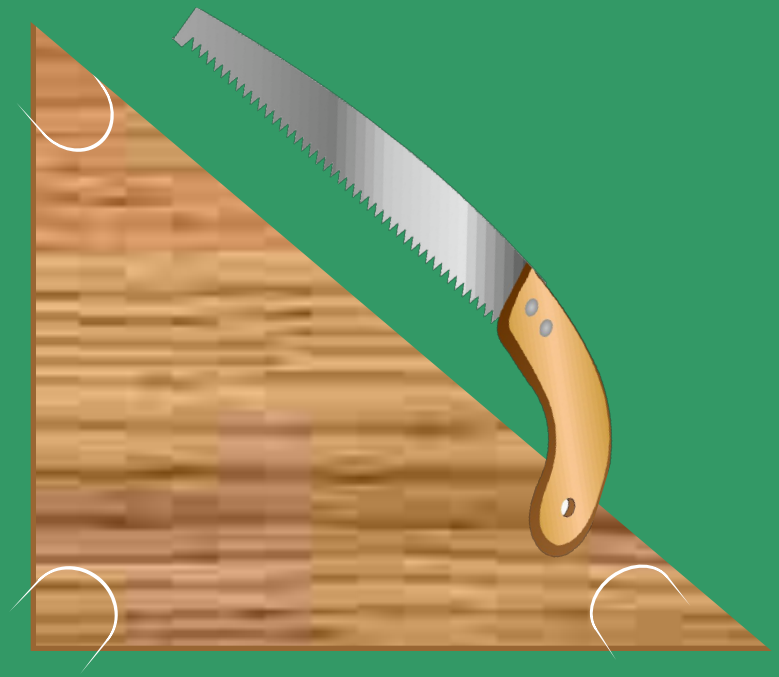

У крышки квадратного стола 4 угла.
Сколько станет углов, если 1 угол отпилить?

3 вариант

3 угла