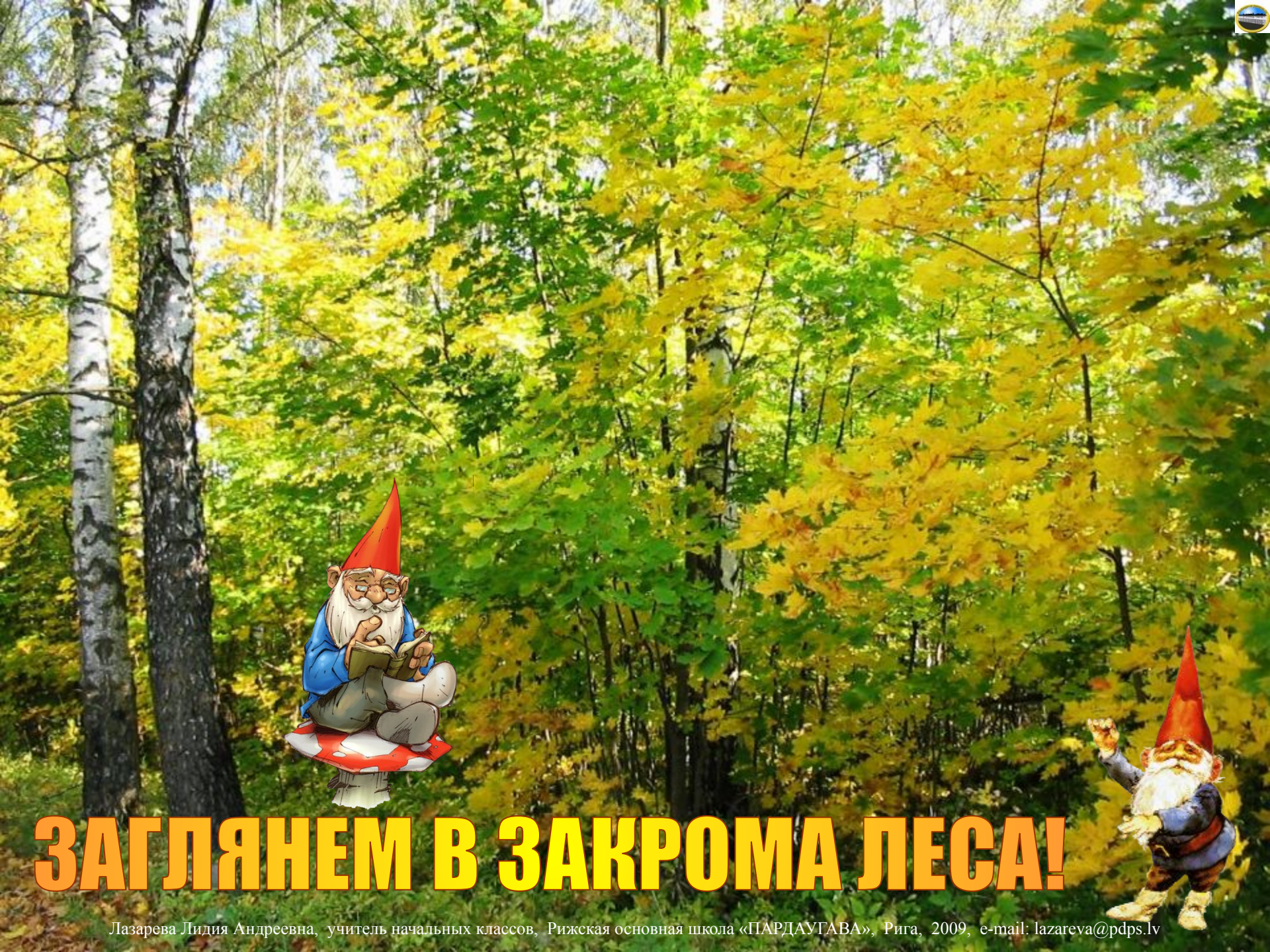

ЗАГЛЯНЕМ В ЗАКРОМА ЛЕСА!

Лазарева Лидия Андреевна, учитель начальных классов, Рижская основная школа «ПАРДАУГАВА», Рига, 2009, e-mail: lazareva@pdps.lv

Л. Н. Толстой
«Три медведя»

М	89-19	70	Д	13+27	40	С	45-15	30
И	52+28	80	В	18+42		Р	67-57	10
Я	86 + 4	90	Т	25+			58-38	20
	0	80		70			0	
	Р	И		М			Ц	

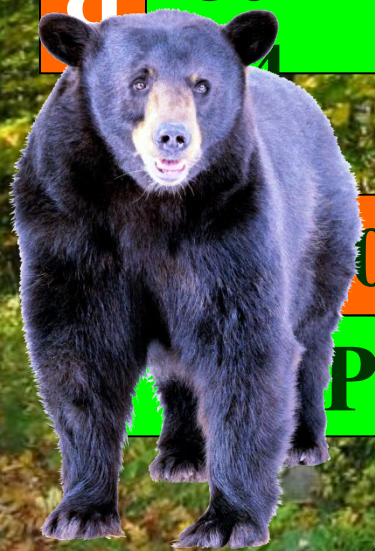

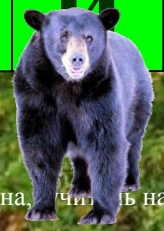

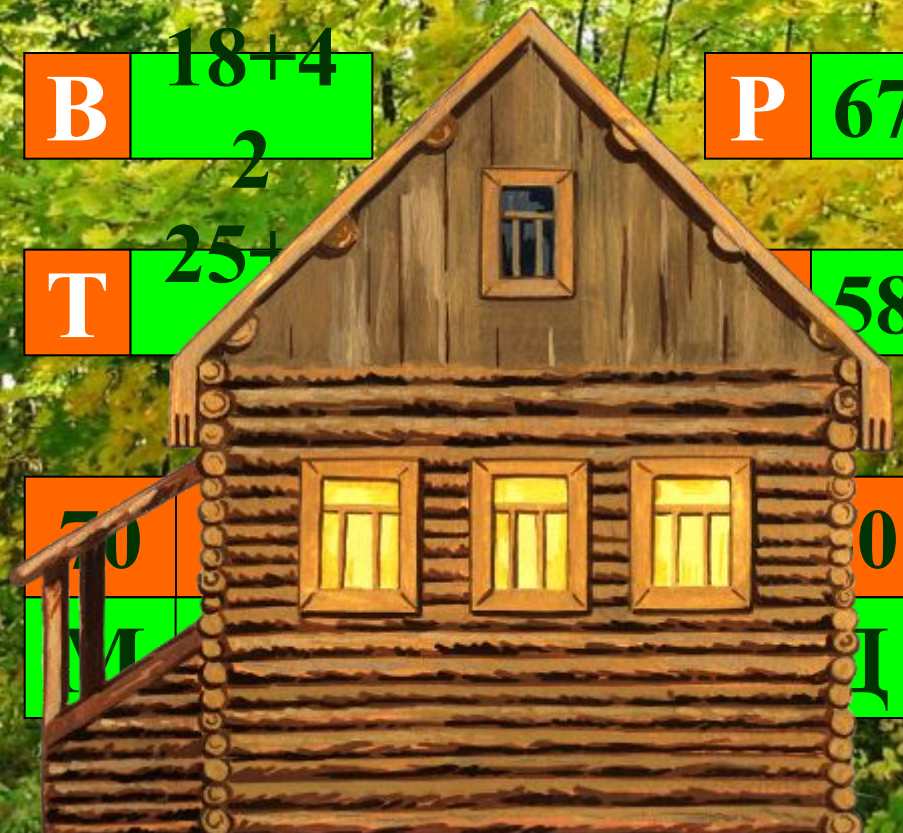

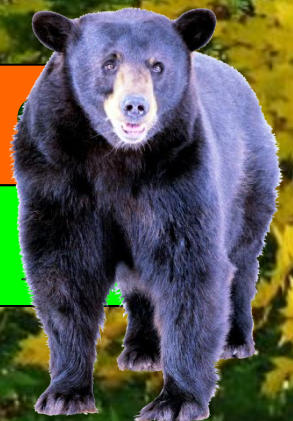

Лазарева Лидия Андреевна, учитель начальных классов, Рижская основная школа «ПАРДАУГАВА», Рига, 2009, e-mail: lazareva@pdps.lv

Какое число следует при счете за числом:

483

530

480

501

700

811

Лазарева Лидия Андреевна, учитель начальных классов, Рижская основная школа «ПАРДАУГАВА», Рига, 2009, e-mail: lazareva@pd

Какое число предшествует при счете числу:

21
6

39
9

58
9

35
9

18
6

89
9

Лазарева Лидия Андреевна, учитель начальных классов, Рижская основная школа «ПАРДАУГАВА», Рига, 2009, e-mail: lazareva@pd

Расскажите все, что знаете о числе 470:

- трехзначное;
- 4 сот., 7 дес.;
- предыдущее – 469;
- последующее – 471;
- сумма цифр равна 12;
- сумма разрядных слагаемых равна 400+70.

Лазарева Лидия Андреевна, учитель начальных классов, Рижская основная школа «ПАРДАУГАВА», Рига, 2009, e-mail: lazareva@pd

Вычисли:

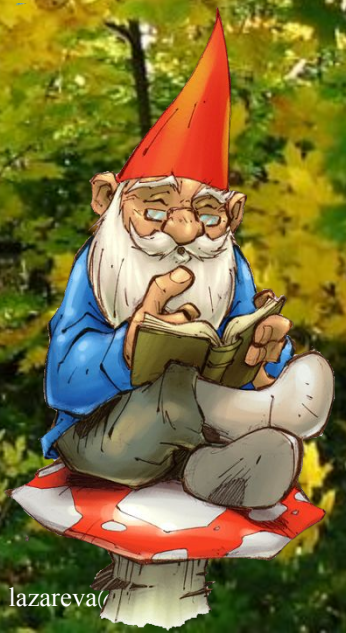

32 + 40 = 140 − 110 + 114 − 100 − 60 + 300 = 360

Лазарева Лидия Андреевна, учитель начальных классов, Рижская основная школа «ПАРДАУГАВА», Рига, 2009, e-mail: lazareva

В каких числах сумма цифр равна 18?

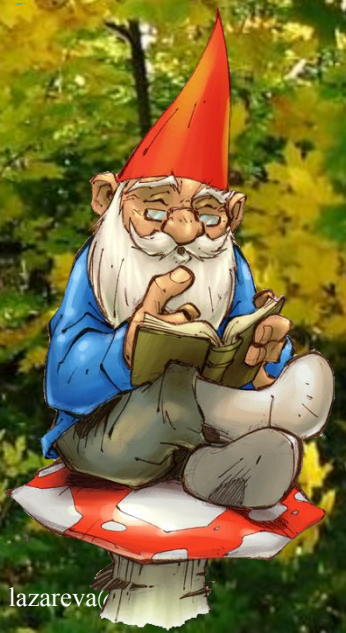

495

680

78

954

230

108

336

460

Лазарева Лидия Андреевна, учитель начальных классов, Рижская основная школа «ПАРДАУГАВА», Рига, 2009, e-mail: lazareva

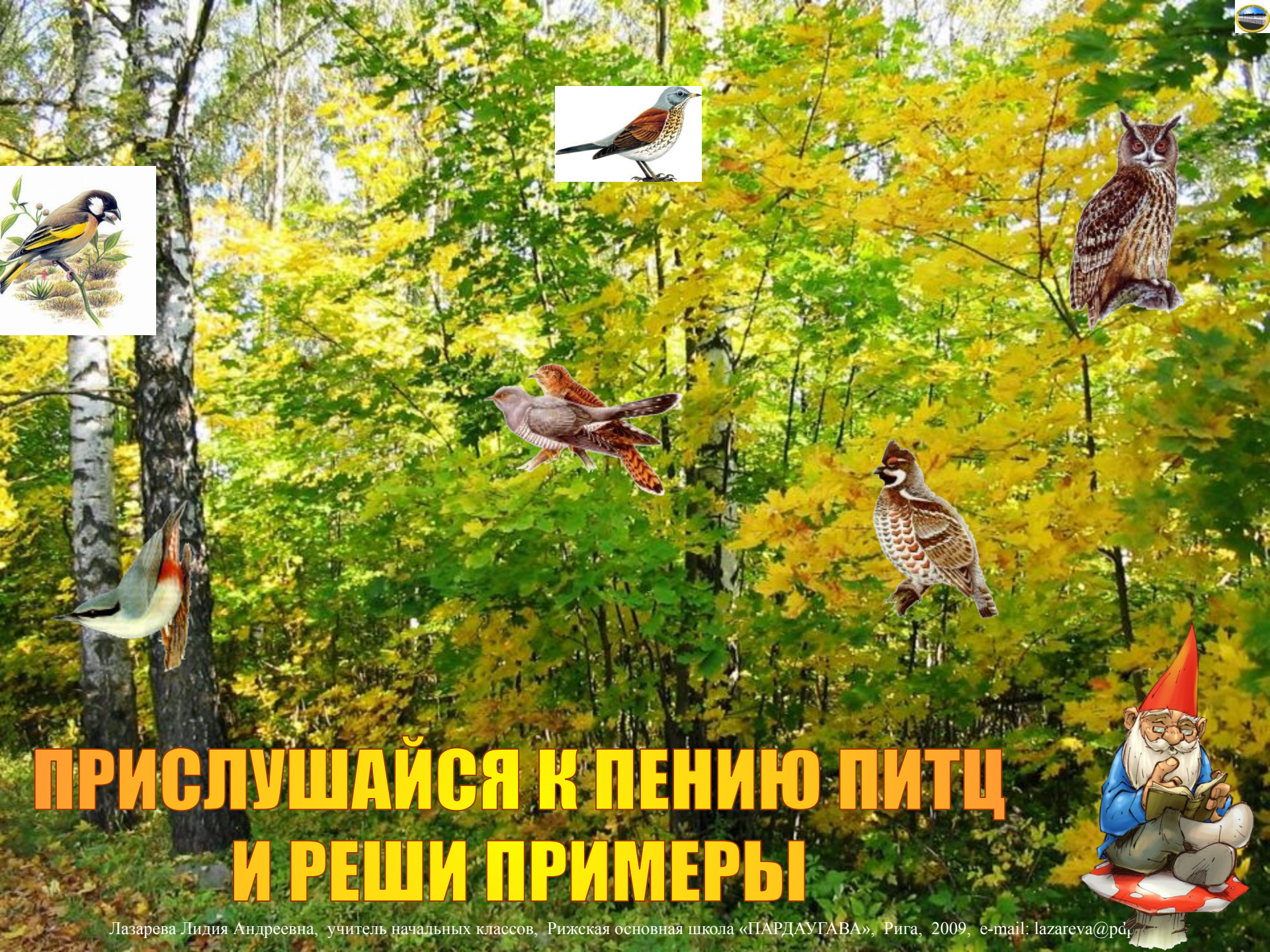

ПРИСЛУШАЙСЯ К ПЕНИЮ ПИТЦ И РЕШИ ПРИМЕРЫ

Лазарева Лидия Андреевна, учитель начальных классов, Рижская основная школа «ПАРДАУГАВА», Рига, 2009, e-mail: lazareva@pd

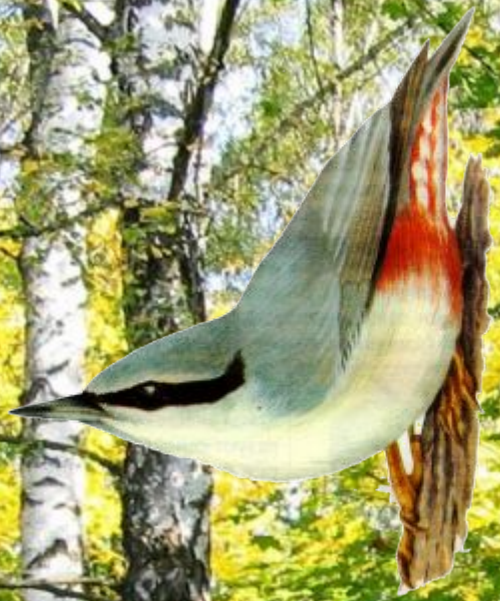

391

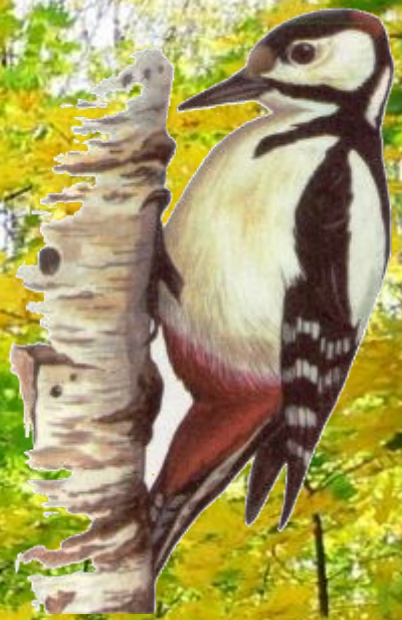

390

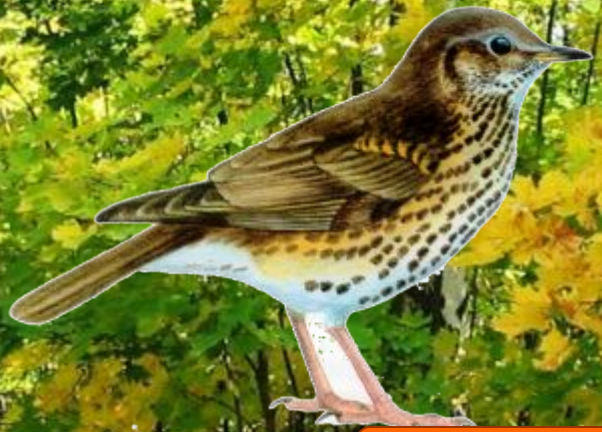

389

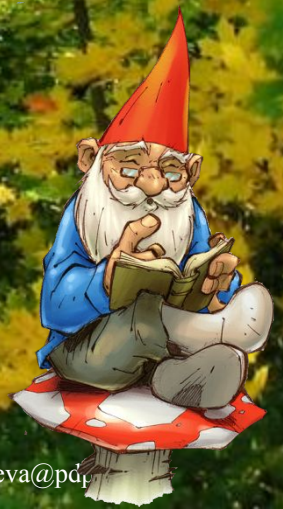

256 + 134 =

Лазарева Лидия Андреевна, учитель начальных классов, Рижская основная школа «ПАРДАУГАВА», Рига, 2009, e-mail: lazareva@pd

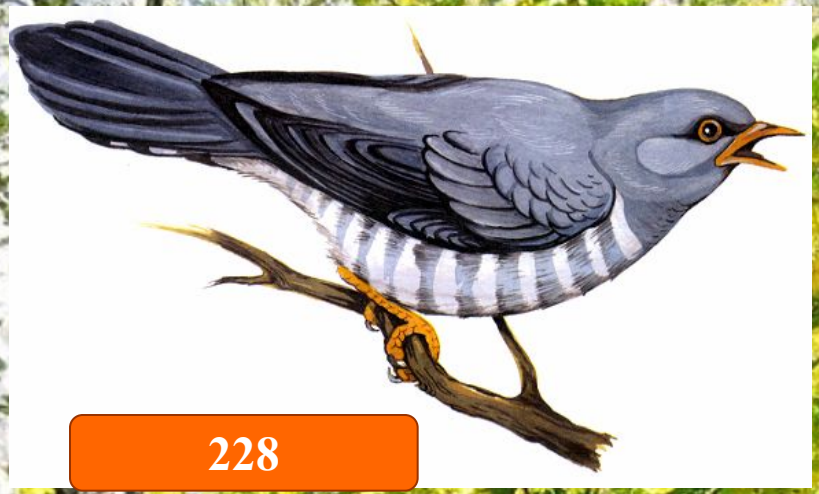

228

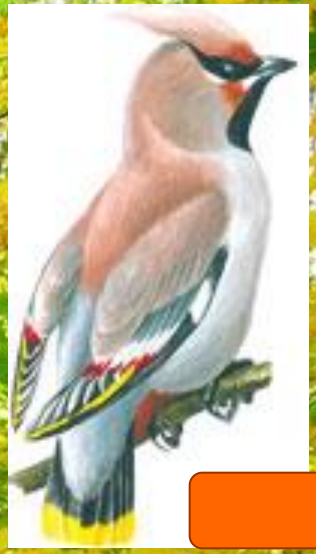

227

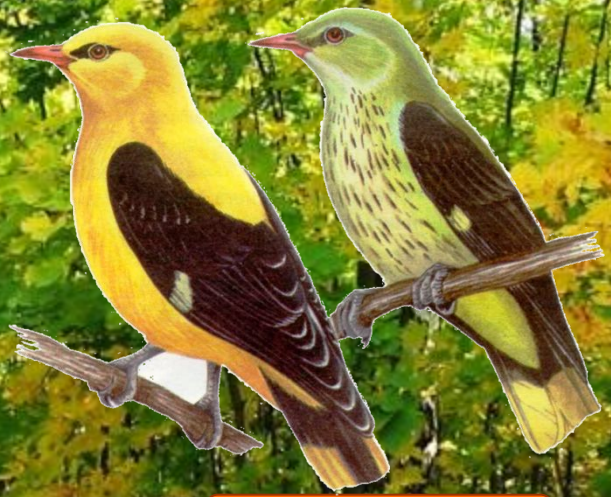

239

457 –

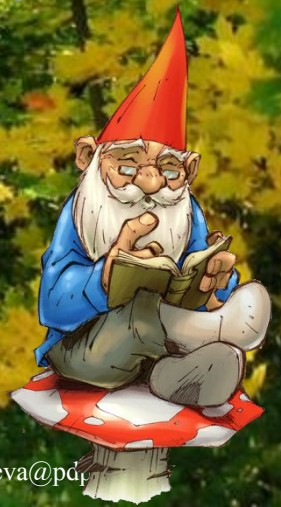

229 =

Лазарева Лидия Андреевна, учитель начальных классов, Рижская основная школа «ПАРДАУГАВА», Рига, 2009, e-mail: lazareva@pd

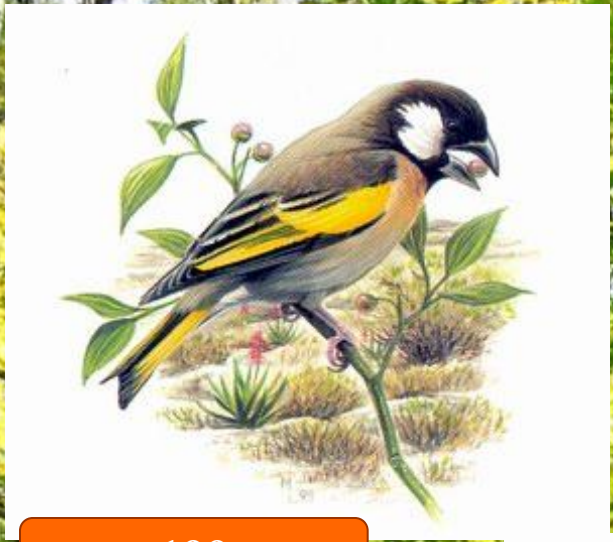

199

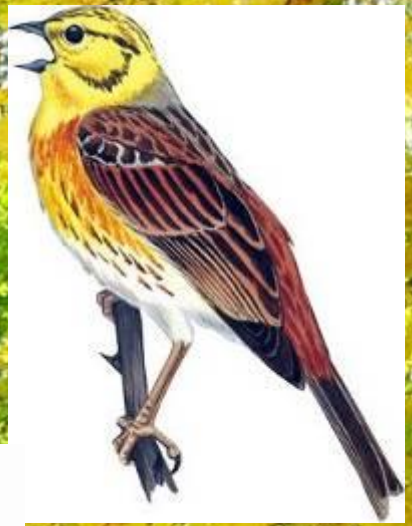

203

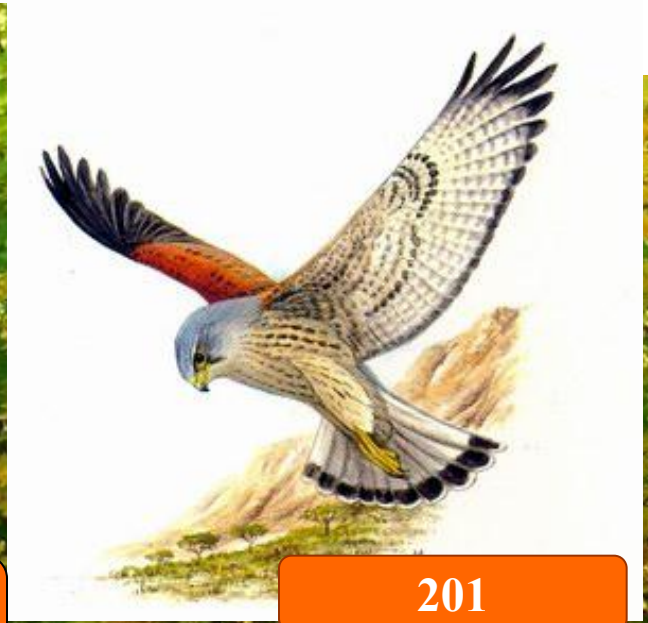

201

500 -

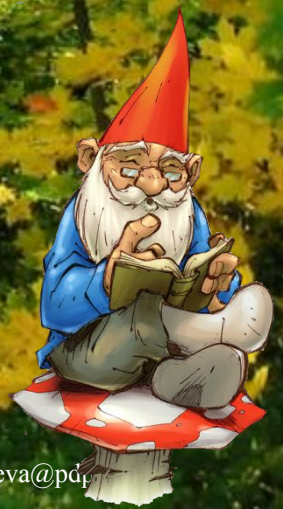

299 =

Лазарева Лидия Андреевна, учитель начальных классов, Рижская основная школа «ПАРДАУГАВА», Рига, 2009, e-mail: lazareva@pd

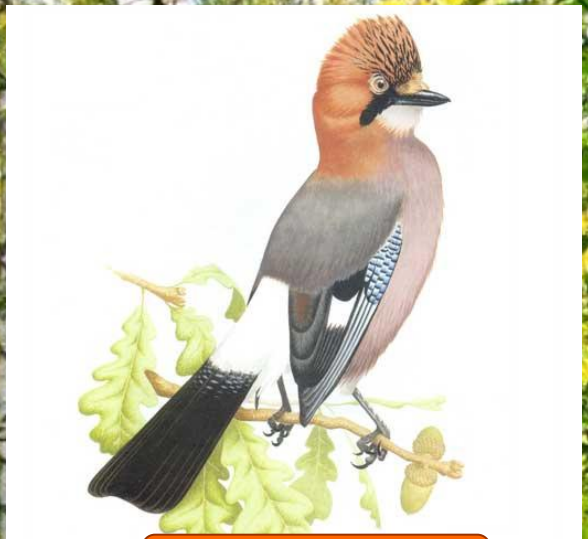

435

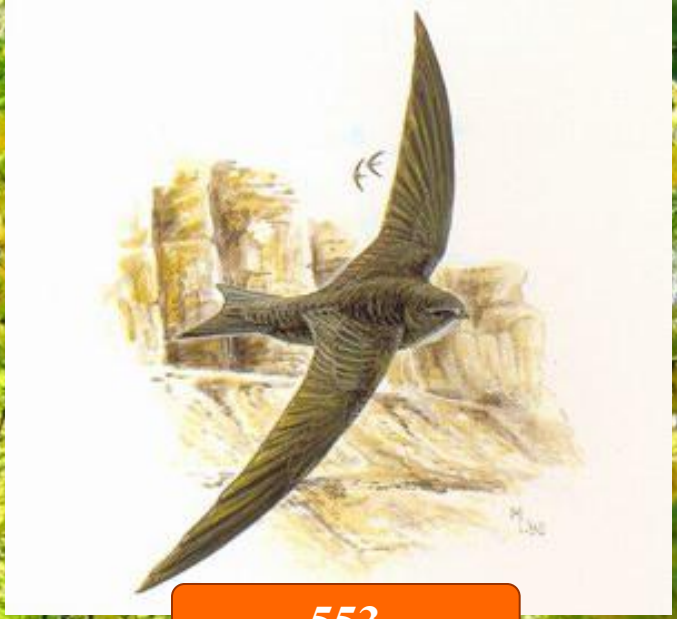

553

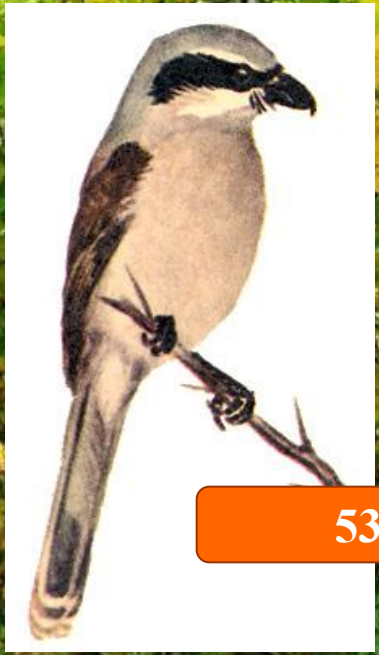

535

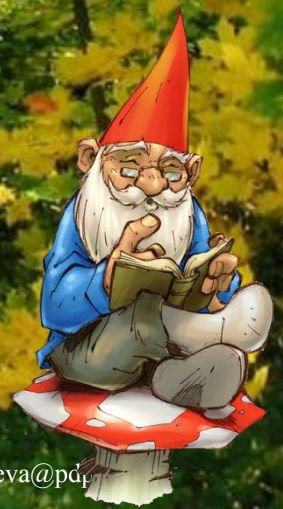

300 +235 =

Лазарева Лидия Андреевна, учитель начальных классов, Рижская основная школа «ПАРДАУГАВА», Рига, 2009, e-mail: lazareva@pd

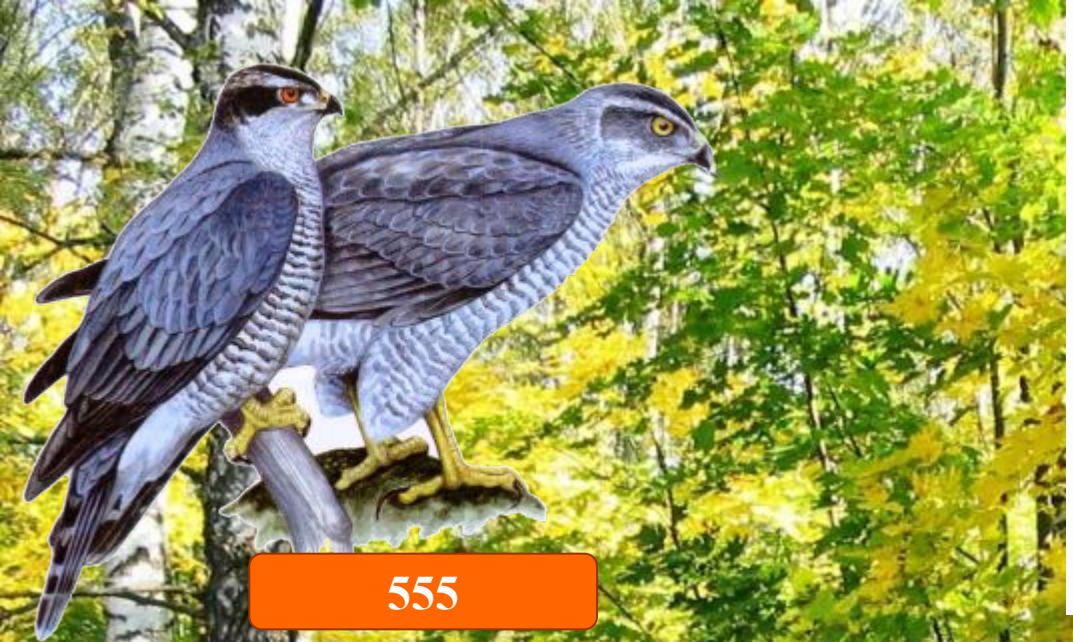

555

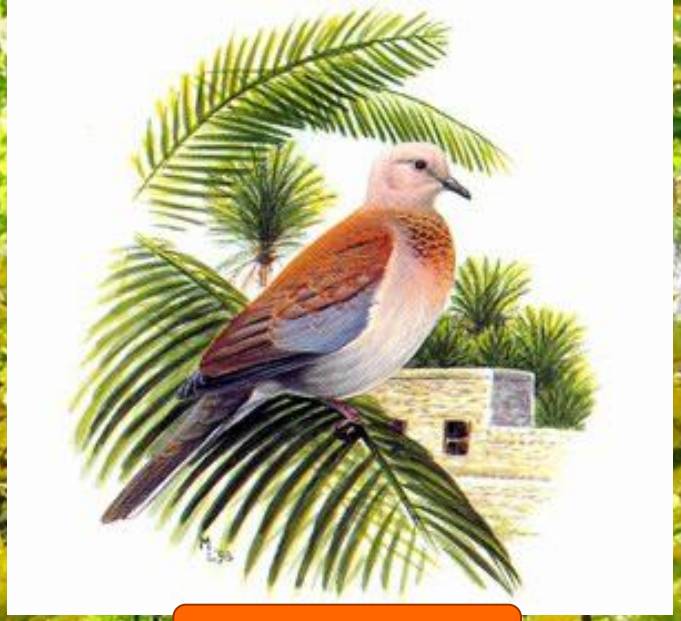

565

1000 - 435 =

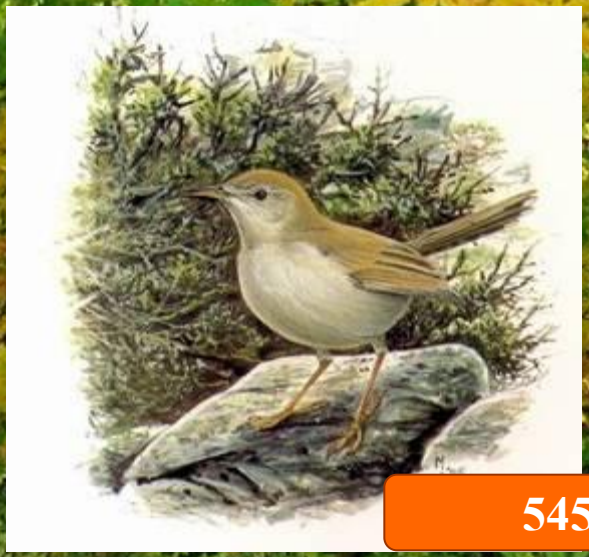

545

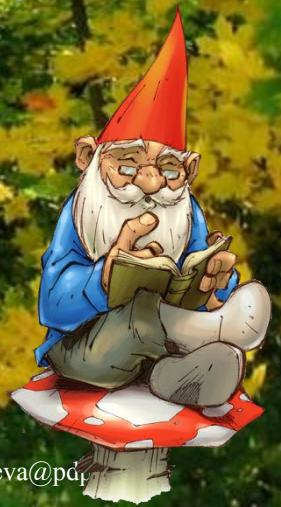

Лазарева Лидия Андреевна, учитель начальных классов, Рижская основная школа «ПАРДАУГАВА», Рига, 2009, e-mail: lazareva@pd

КОТОРЫЙ ЧАС?
НЕ ЗАДЕРЖАЛИСЬ МЫ В ЛЕСУ?

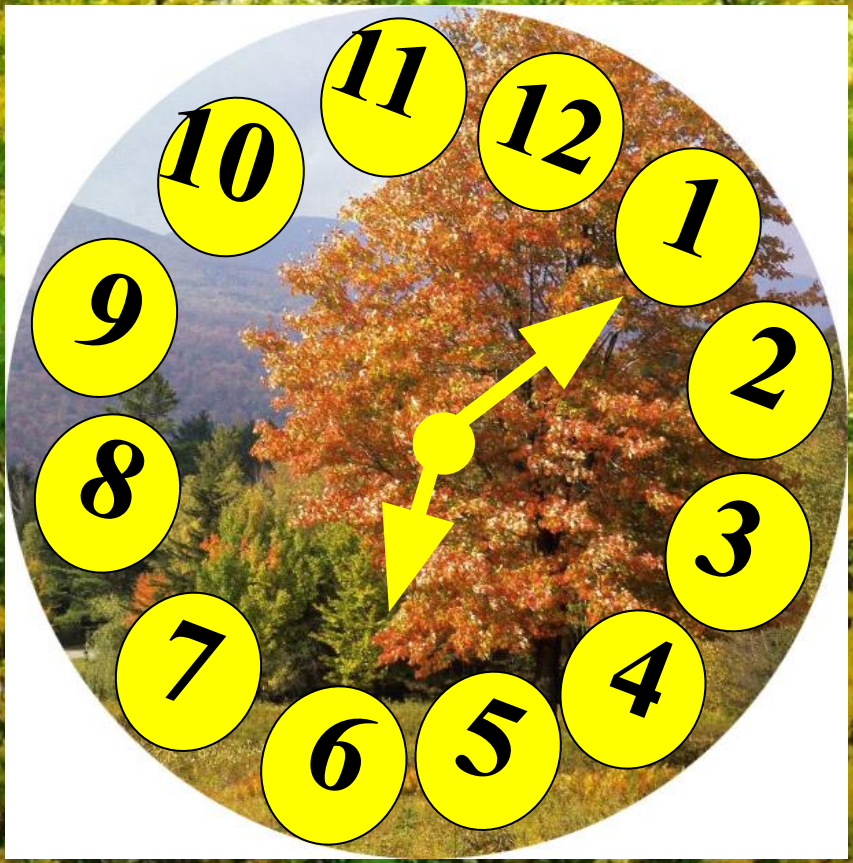

Лазарева Лидия Андреевна, учитель начальных классов, Рижская основная школа «ПАРДАУГАВА», Рига, 2009, e-mail: lazareva@pdps.lv

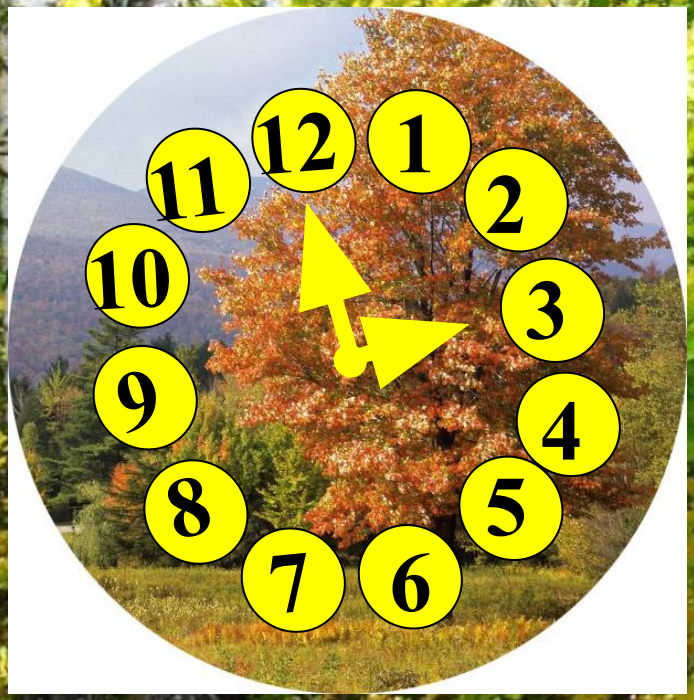

12Ч 15МИН

15Ч

2Ч

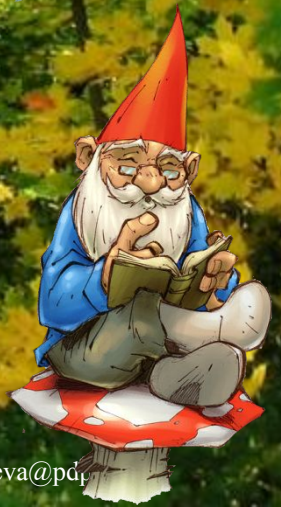

Лазарева Лидия Андреевна, учитель начальных классов, Рижская основная школа «ПАРДАУГАВА», Рига, 2009, e-mail: lazareva@pd

12ч 25мин

19 ч

17 ч

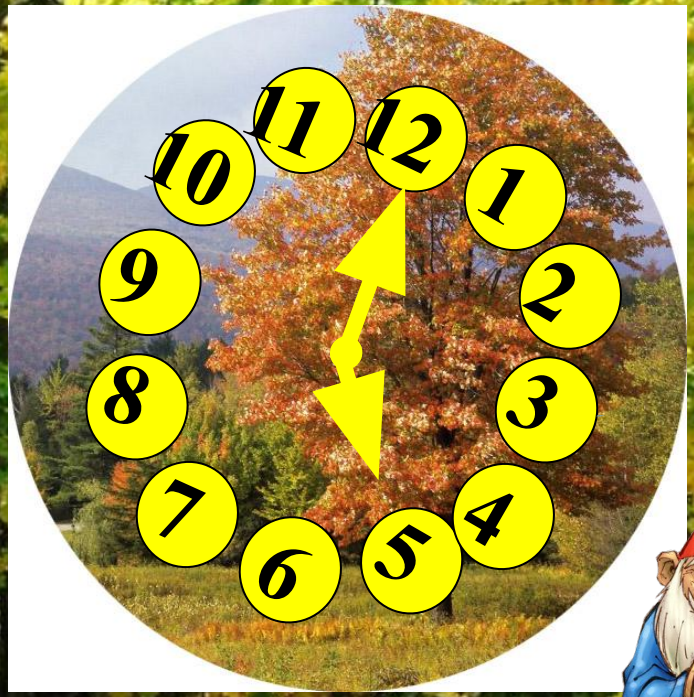

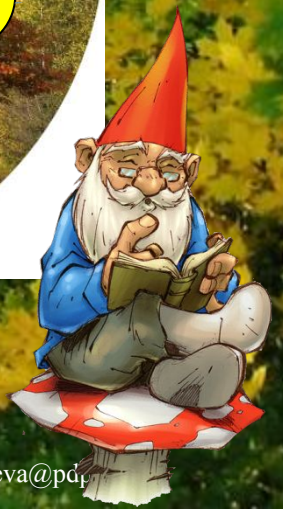

Лазарева Лидия Андреевна, учитель начальных классов, Рижская основная школа «ПАРДАУГАВА», Рига, 2009, e-mail: lazareva@pd

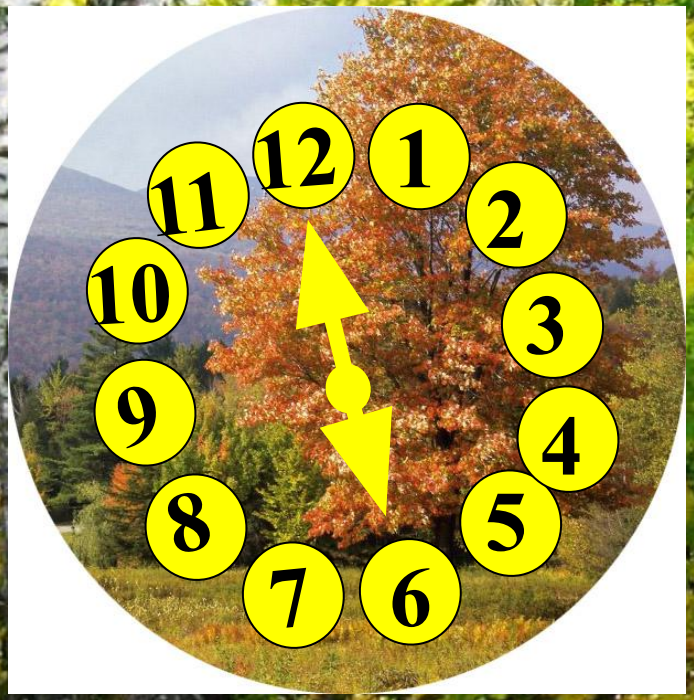

13Ч 30МИН

6Ч

11Ч 30МИН

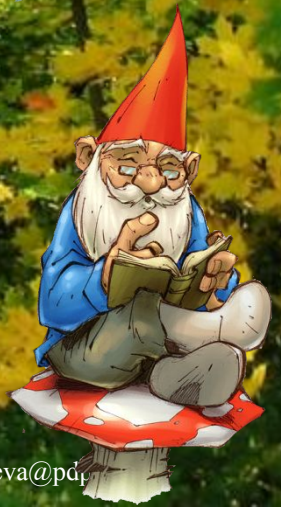

Лазарева Лидия Андреевна, учитель начальных классов, Рижская основная школа «ПАРДАУГАВА», Рига, 2009, e-mail: lazareva@pd

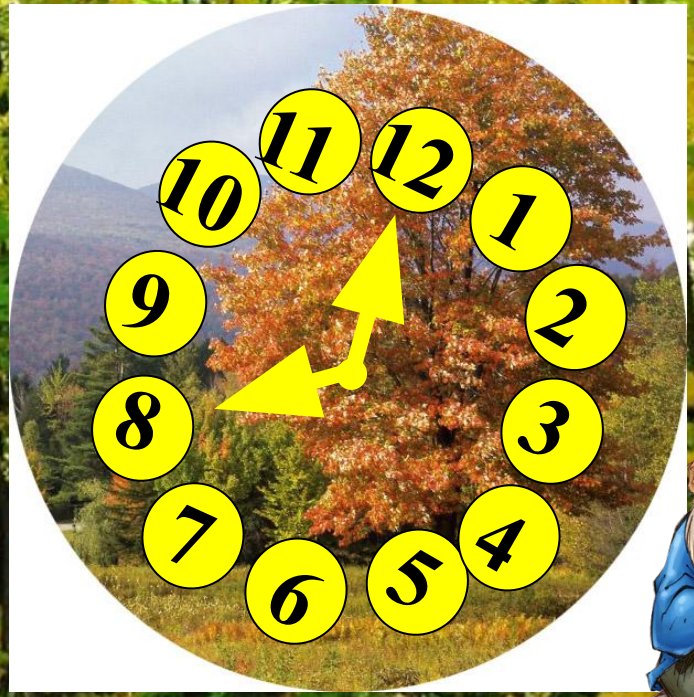

11Ч 40МИН

12Ч 40МИН

20Ч

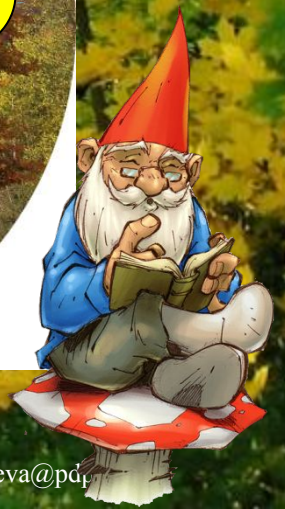

Лазарева Лидия Андреевна, учитель начальных классов, Рижская основная школа «ПАРДАУГАВА», Рига, 2009, e-mail: lazareva@pd

10Ч 10МИН

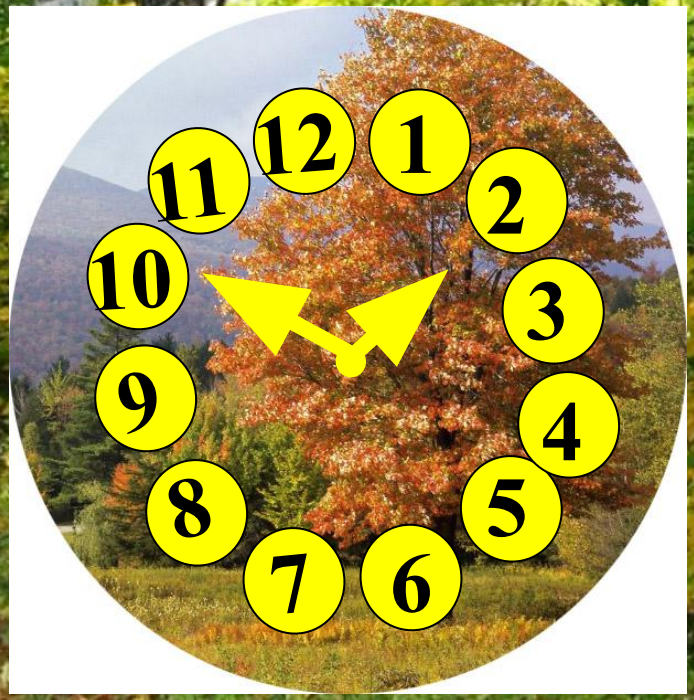

1Ч 50МИН

2Ч 50МИН

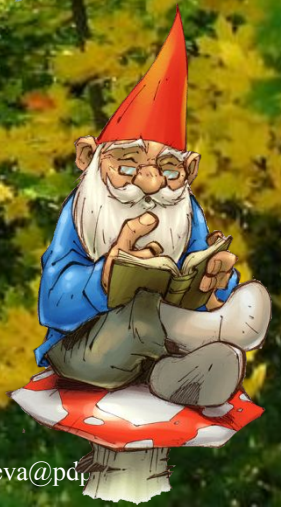

Лазарева Лидия Андреевна, учитель начальных классов, Рижская основная школа «ПАРДАУГАВА», Рига, 2009, e-mail: lazareva@pd

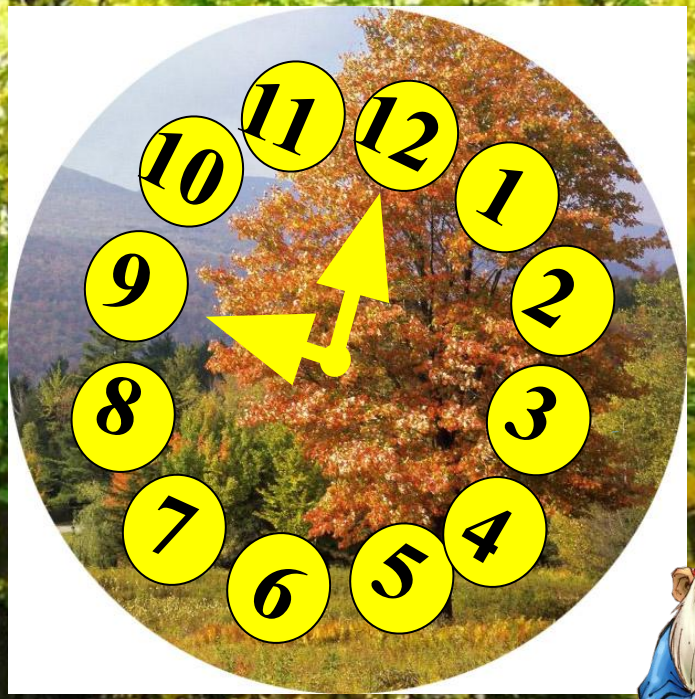

22ч

21ч

23ч

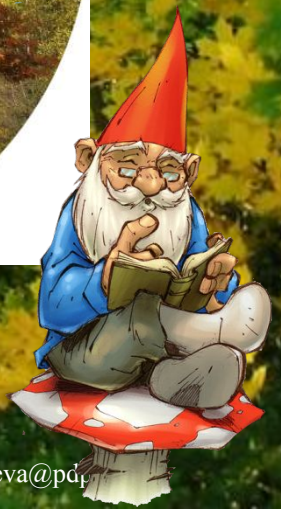

Лазарева Лидия Андреевна, учитель начальных классов, Рижская основная школа «ПАРДАУГАВА», Рига, 2009, e-mail: lazareva@pd

4ч 15мин
4ч 45мин
5ч 45мин

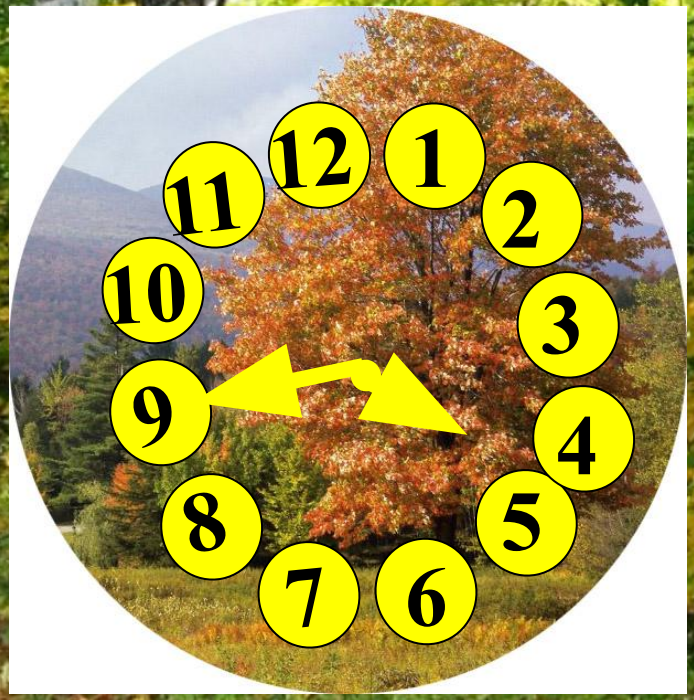

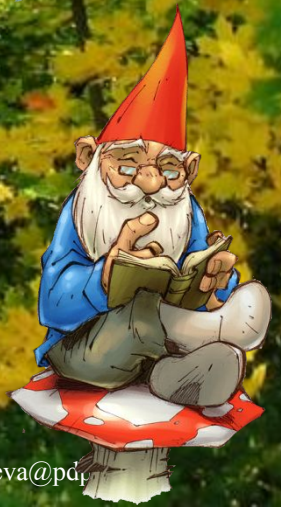

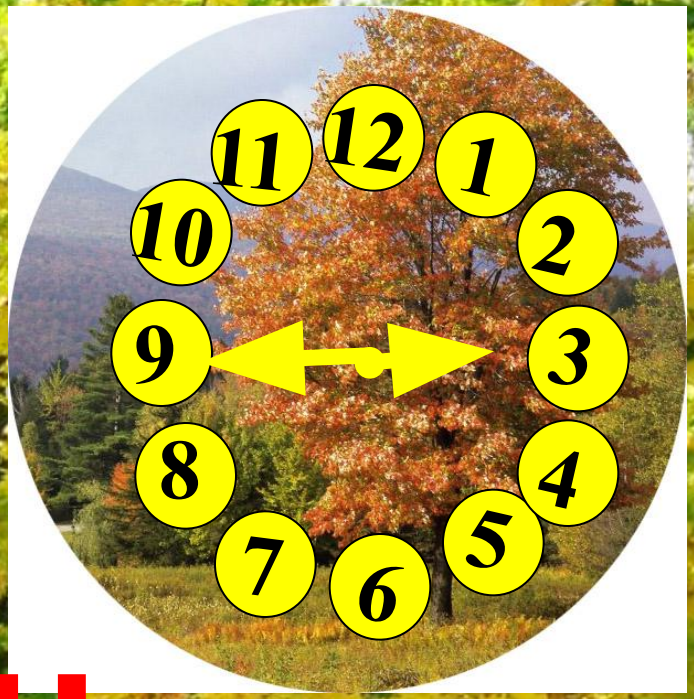

Лазарева Лидия Андреевна, учитель начальных классов, Рижская основная школа «ПАРДАУГАВА», Рига, 2009, e-mail: lazareva@pd

9ч 15мин
2ч 45мин
3ч 45мин

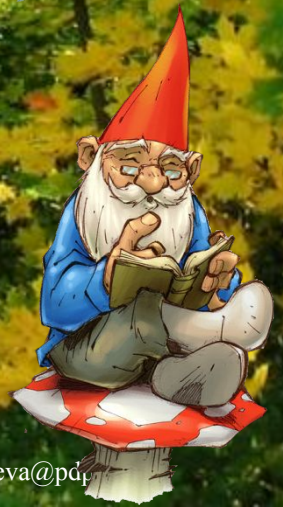

Лазарева Лидия Андреевна, учитель начальных классов, Рижская основная школа «ПАРДАУГАВА», Рига, 2009, e-mail: lazareva@pd

6Ч 10МИН
1Ч 30МИН
2Ч 30МИН

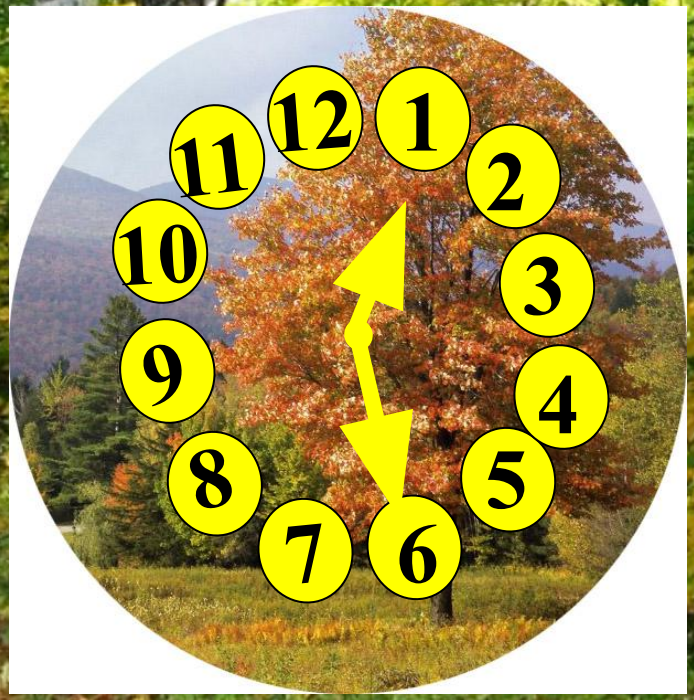

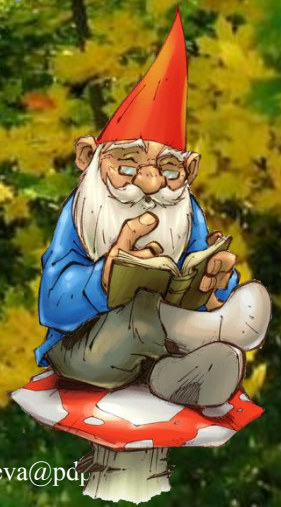

Лазарева Лидия Андреевна, учитель начальных классов, Рижская основная школа «ПАРДАУГАВА», Рига, 2009, e-mail: lazareva@pd

18Ч 10МИН
19Ч 10МИН
14Ч 35МИН

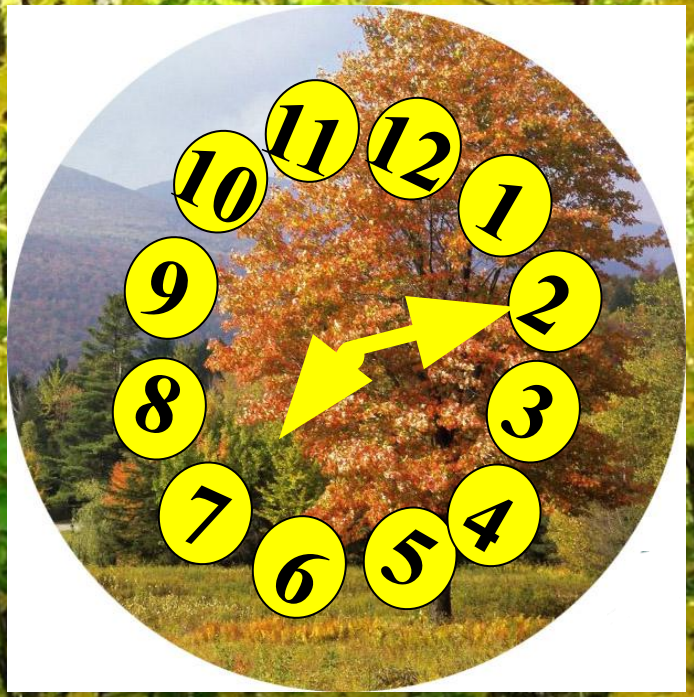

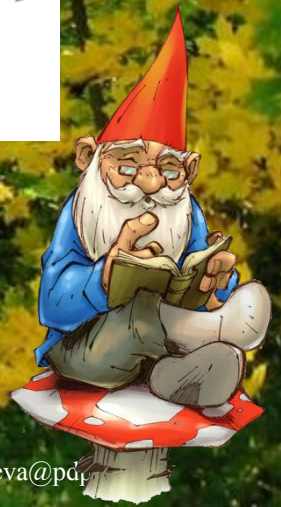

Лазарева Лидия Андреевна, учитель начальных классов, Рижская основная школа «ПАРДАУГАВА», Рига, 2009, e-mail: lazareva@pd

10Ч 20МИН
17Ч 50МИН
15Ч 50МИН

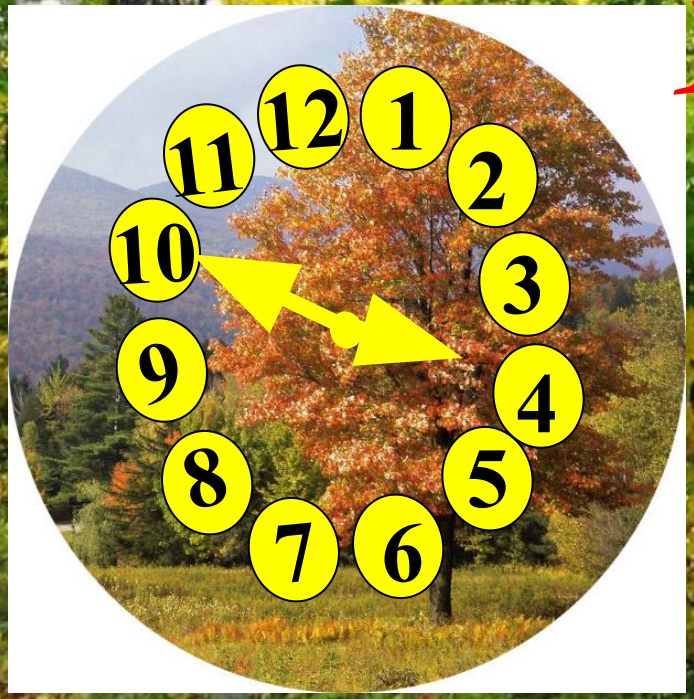

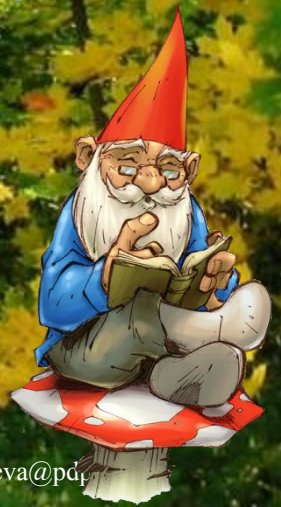

Лазарева Лидия Андреевна, учитель начальных классов, Рижская основная школа «ПАРДАУГАВА», Рига, 2009, e-mail: lazareva@pd

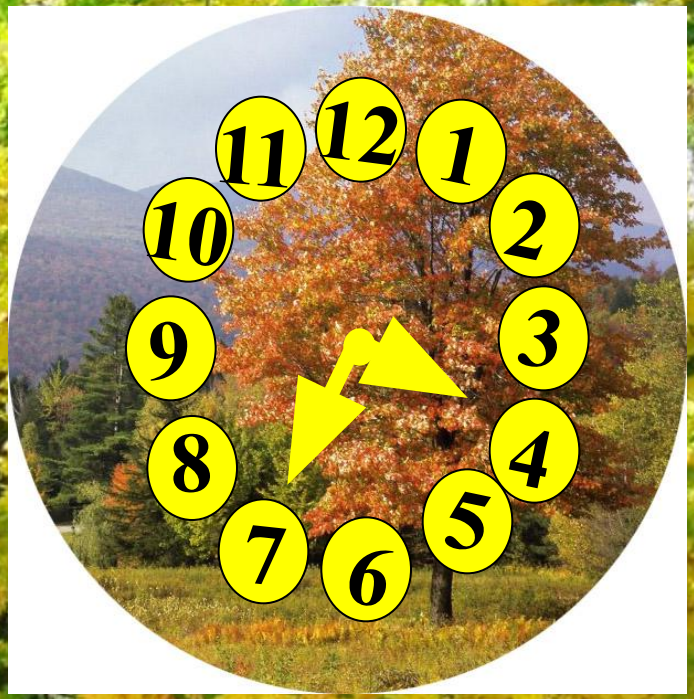

15ч 35мин

16ч 30мин

19ч 20мин

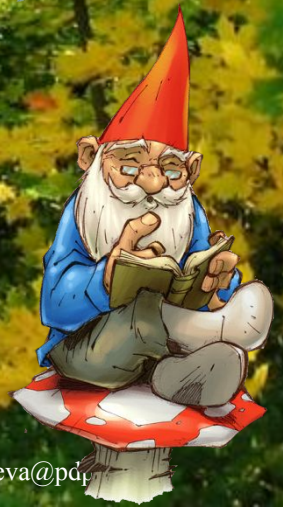

Лазарева Лидия Андреевна, учитель начальных классов, Рижская основная школа «ПАРДАУГАВА», Рига, 2009, e-mail: lazareva@pd

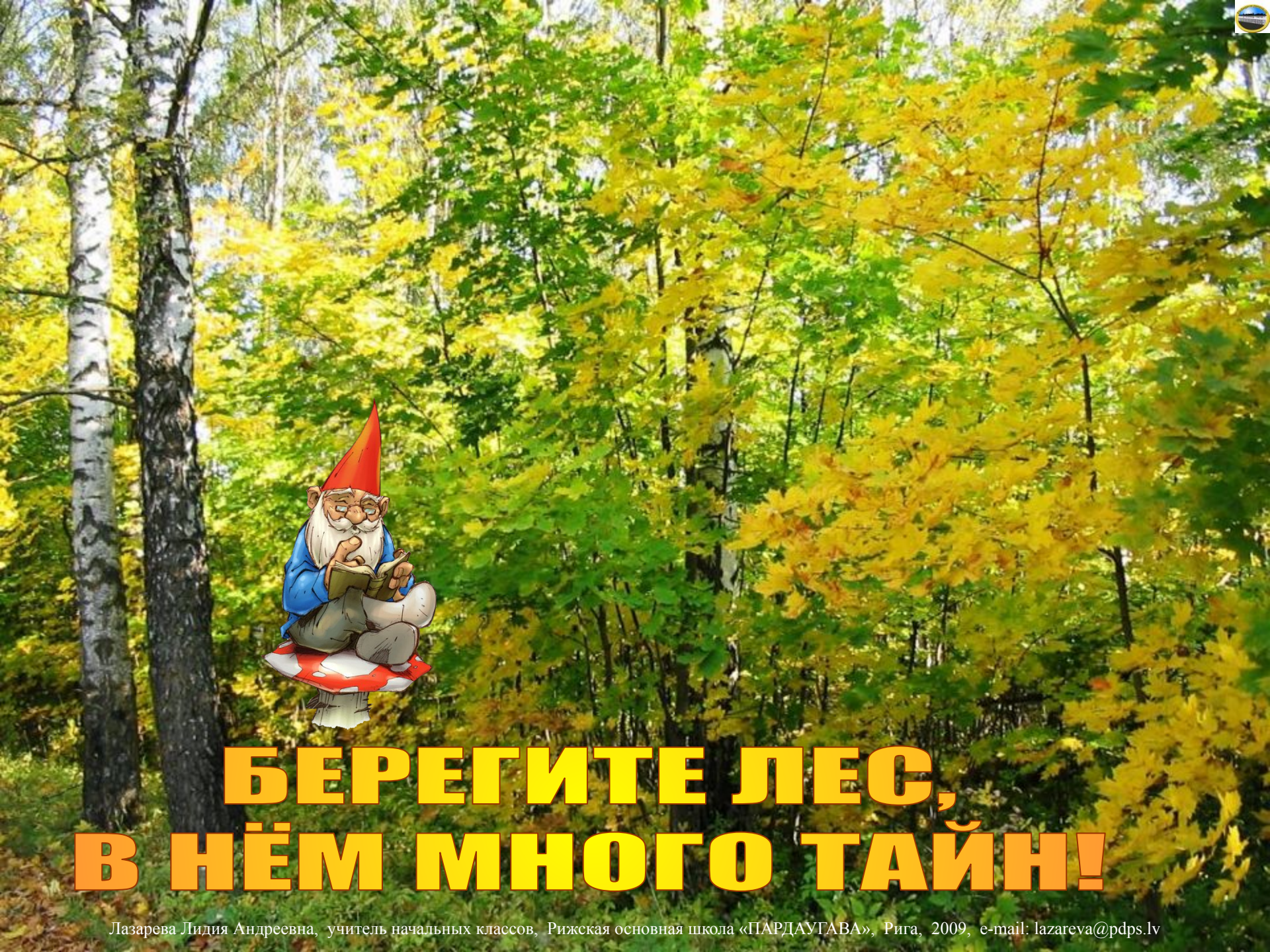

БЕРЕГИТЕ ЛЕС, В НЁМ МНОГО ТАЙН!

Лазарева Лидия Андреевна, учитель начальных классов, Рижская основная школа «ПАРДАУГАВА», Рига, 2009, e-mail: lazareva@pdps.lv