ЛИНЕЙНАЯ ФУНКЦИЯ И ЕЁ ГРАФИК

Учитель математики
МОУ СОШ №24
Шишкина Людмила Викторовна
х. Болгов

Функция вида $y = kx + b$, где k и b числа, а x и y переменные, называется линейной функцией.

x – независимая переменная (аргумент)
y – зависимая переменная (функция)

Выбрав значение x (аргумента), можно легко вычислить значение y (функции)

$$y = 2x + 3$$

$$x = 0 \quad y = 2 \cdot x + 3 = 0 + 3 = 3$$

$$(0 ; 3)$$

$$x = 2 \quad y = 2 \cdot x + 3 = 4 + 3 = 7$$

$$(2 ; 7)$$

Совет:

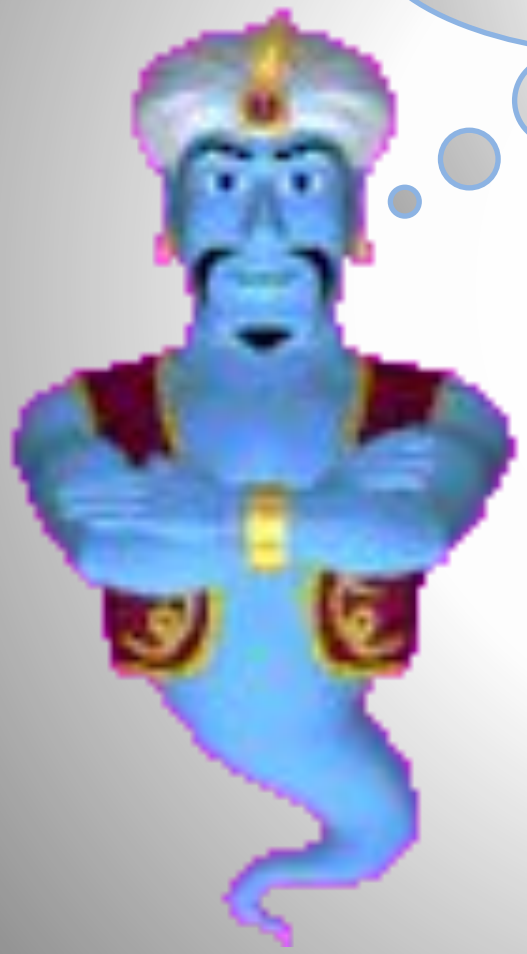

Если коэффициент k положительный, выбирай положительное значение аргумента; если отрицательный - отрицательное

Графиком линейной функции $y = kx + b$ является прямая линия

x	-2	-1	0	1	2
Y	-5	-2	1	4	7

$y = 3x + 1$

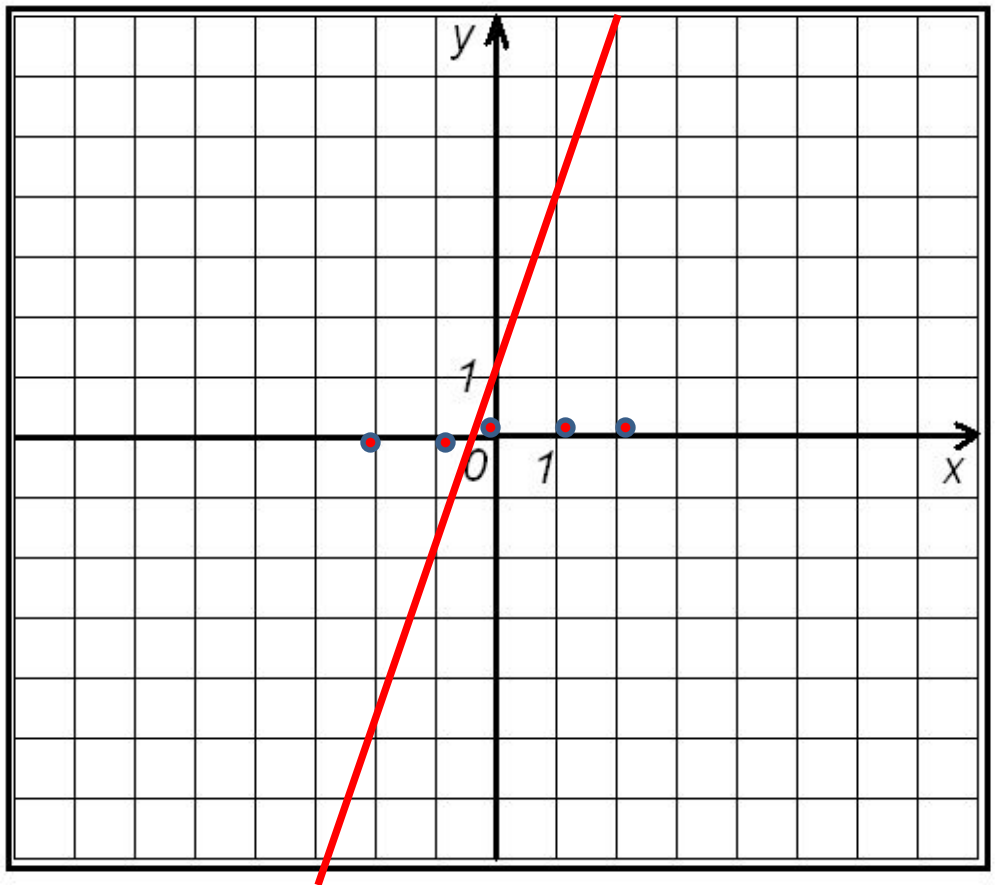

Через две точки можно провести только одну прямую линию

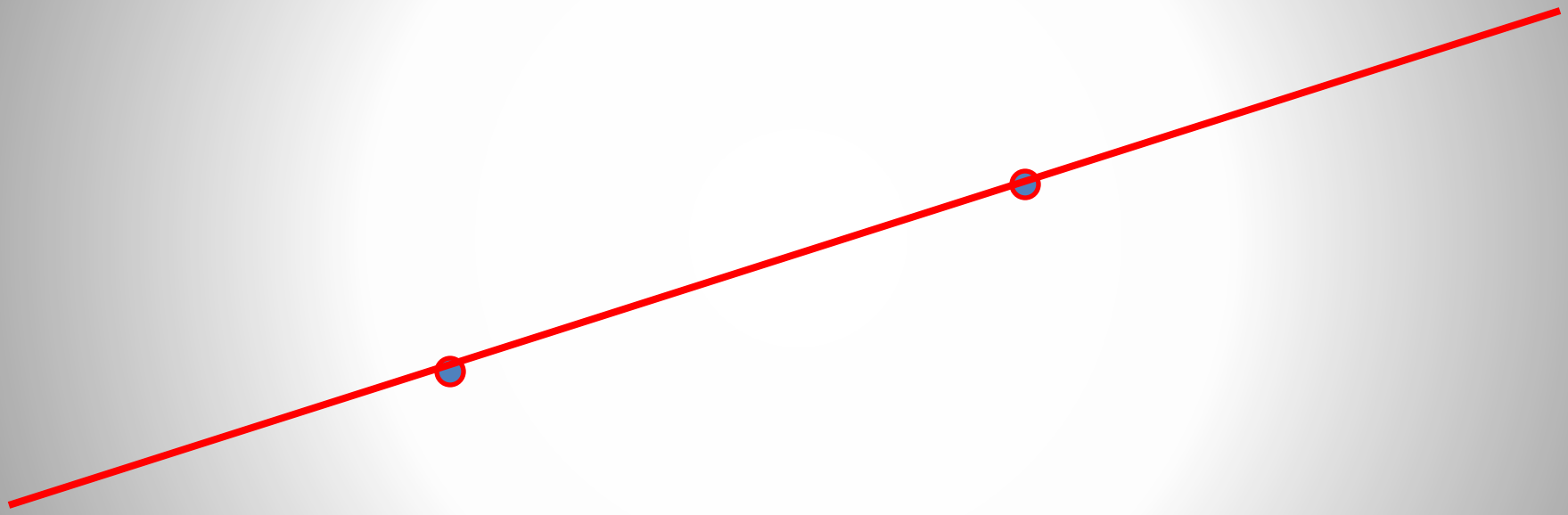

Для построения графика линейной функции достаточно двух точек!

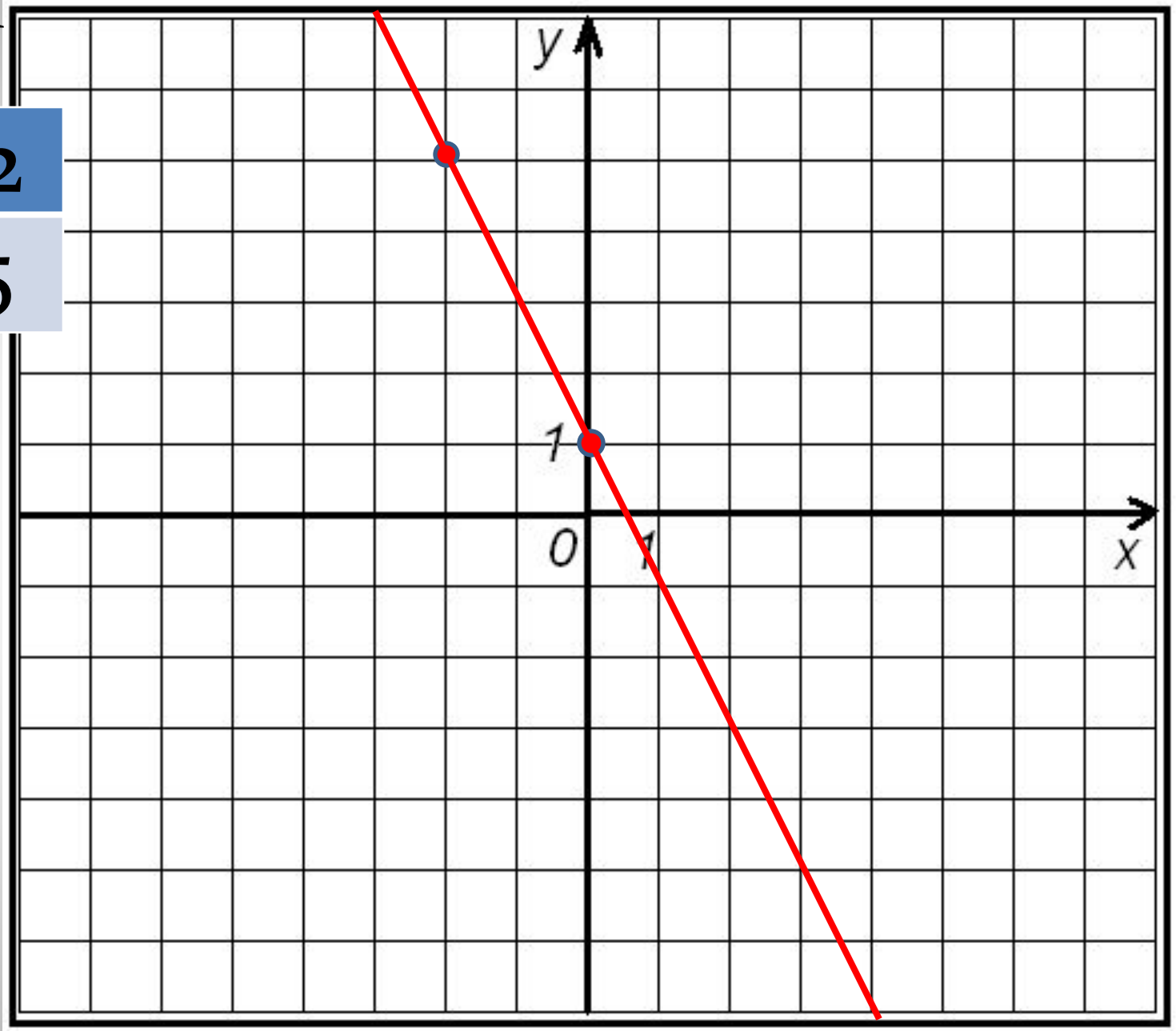

$y = -2x + 1$

x	0	-2
y	1	5

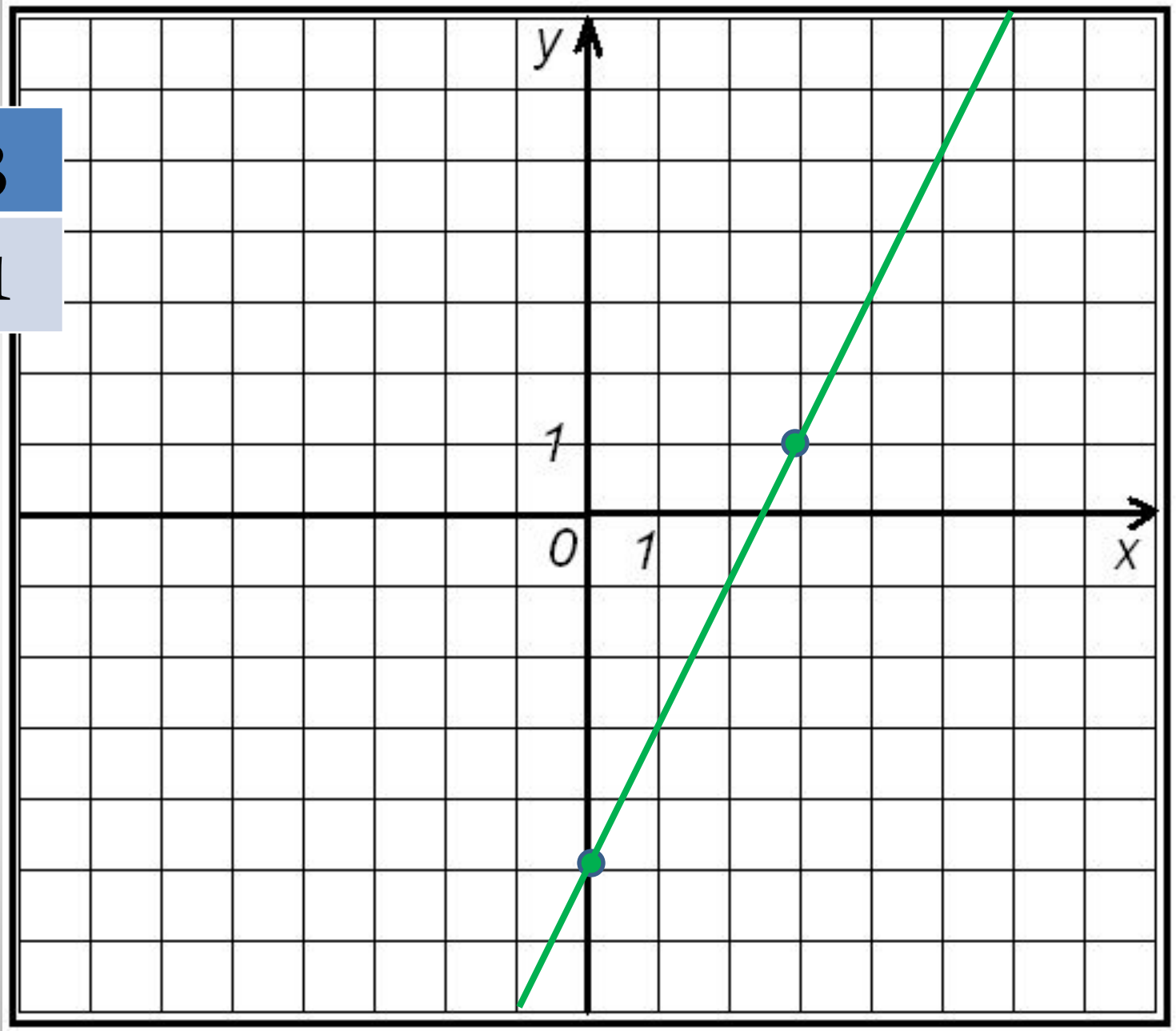

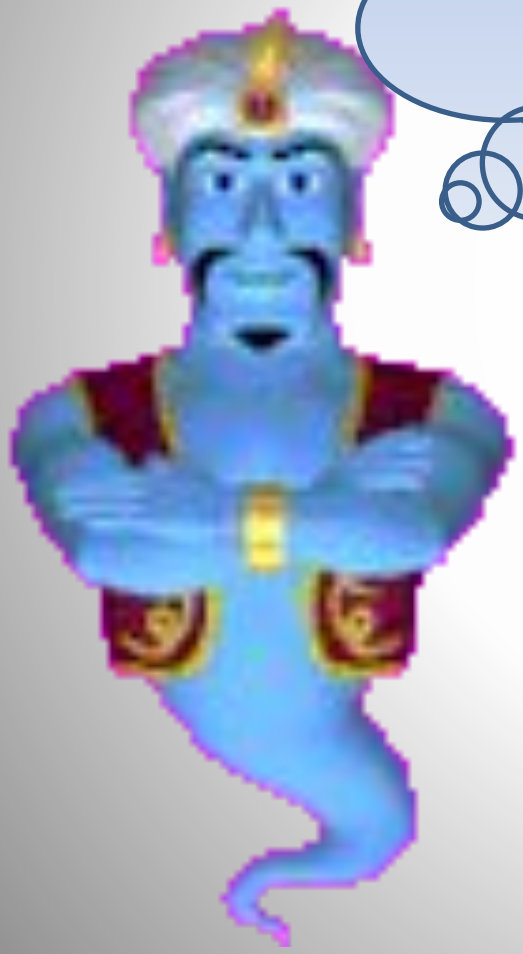

$y = 2x - 5$

x	0	3
y	-5	1

Коэффициент

k

называют

угловым

коэффициентом.

y= 0,5 x +2

x	0	4
y	2	4

y= 4 x +2

x	0	1
y	2	6

y= x +2

x	0	3
y	2	5

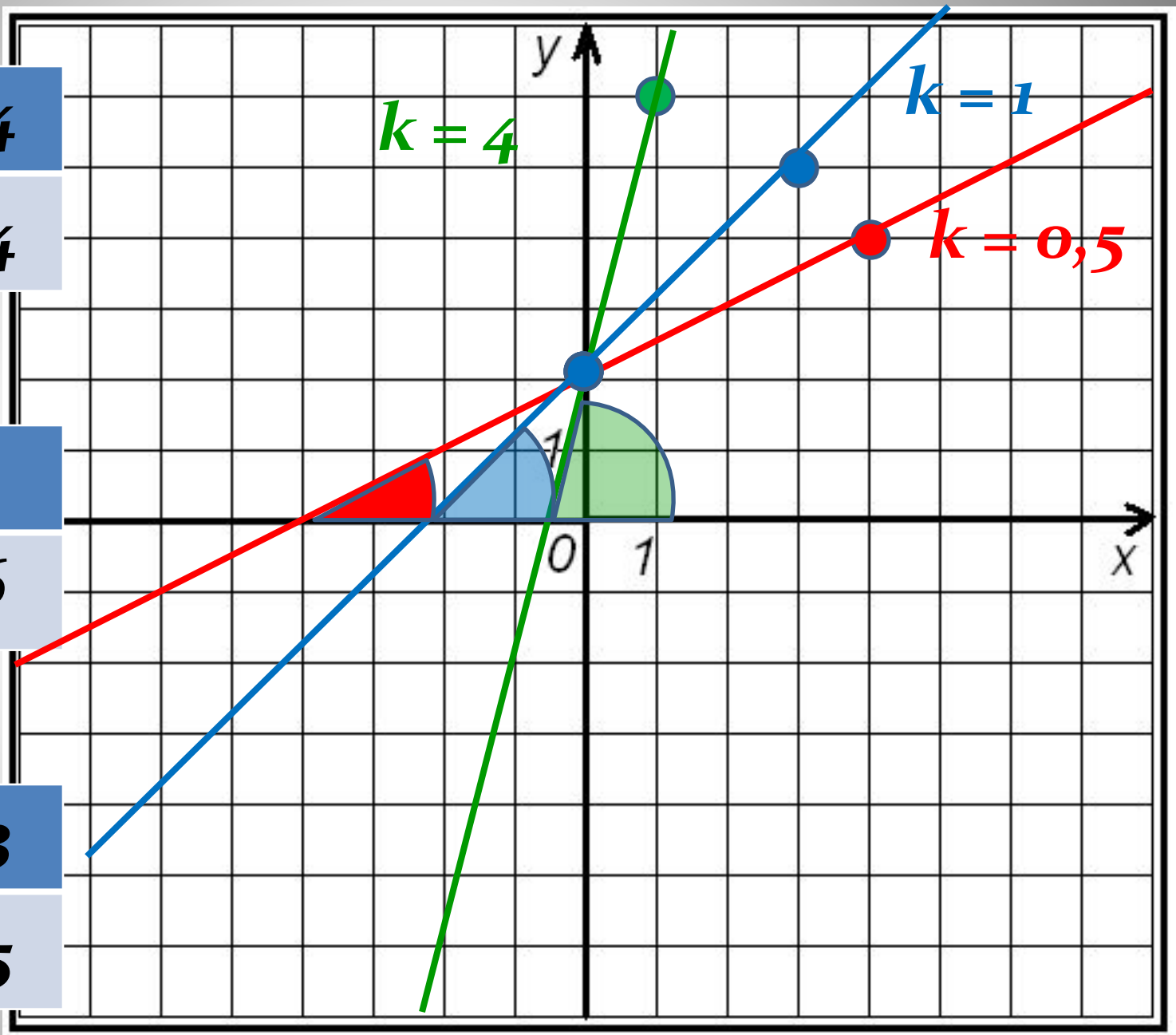

Чем больше угловой коэффициент k, тем больше угол, образованный графиком функции с осью OX

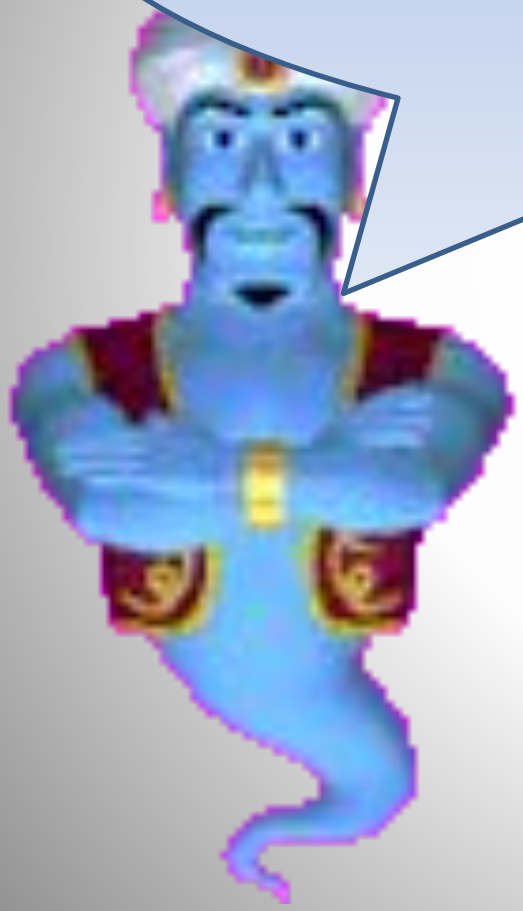

$k > 0$ угол, образованный графиком функции и осью ОХ острый

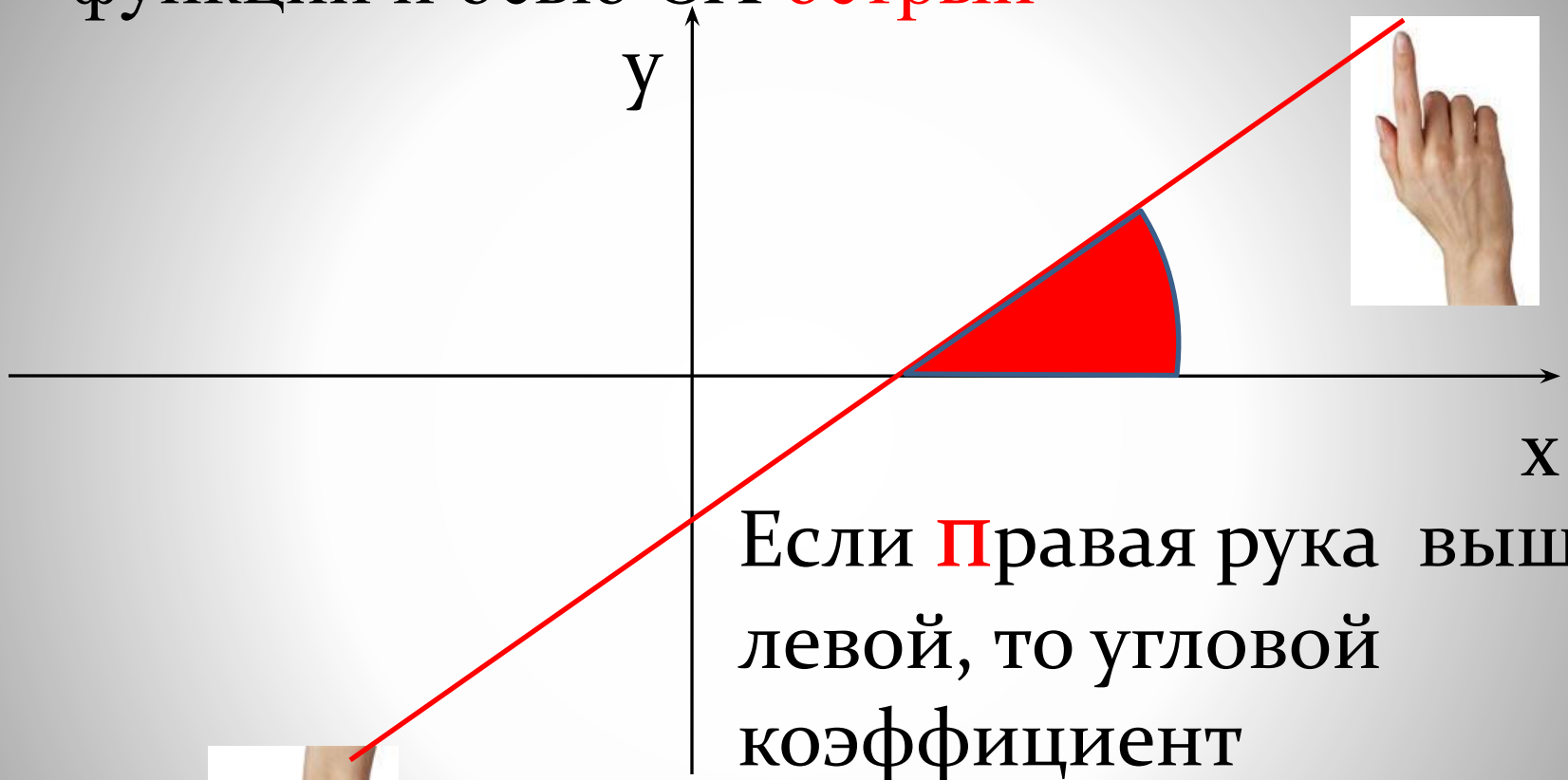

Если правая рука выше левой, то угловой коэффициент положительный

(знак плюс)

$k < 0$ угол, образованный графиком функции и осью ОХ тупой.

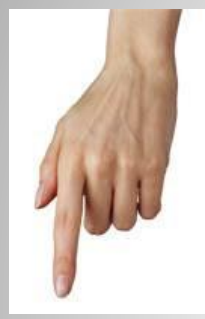

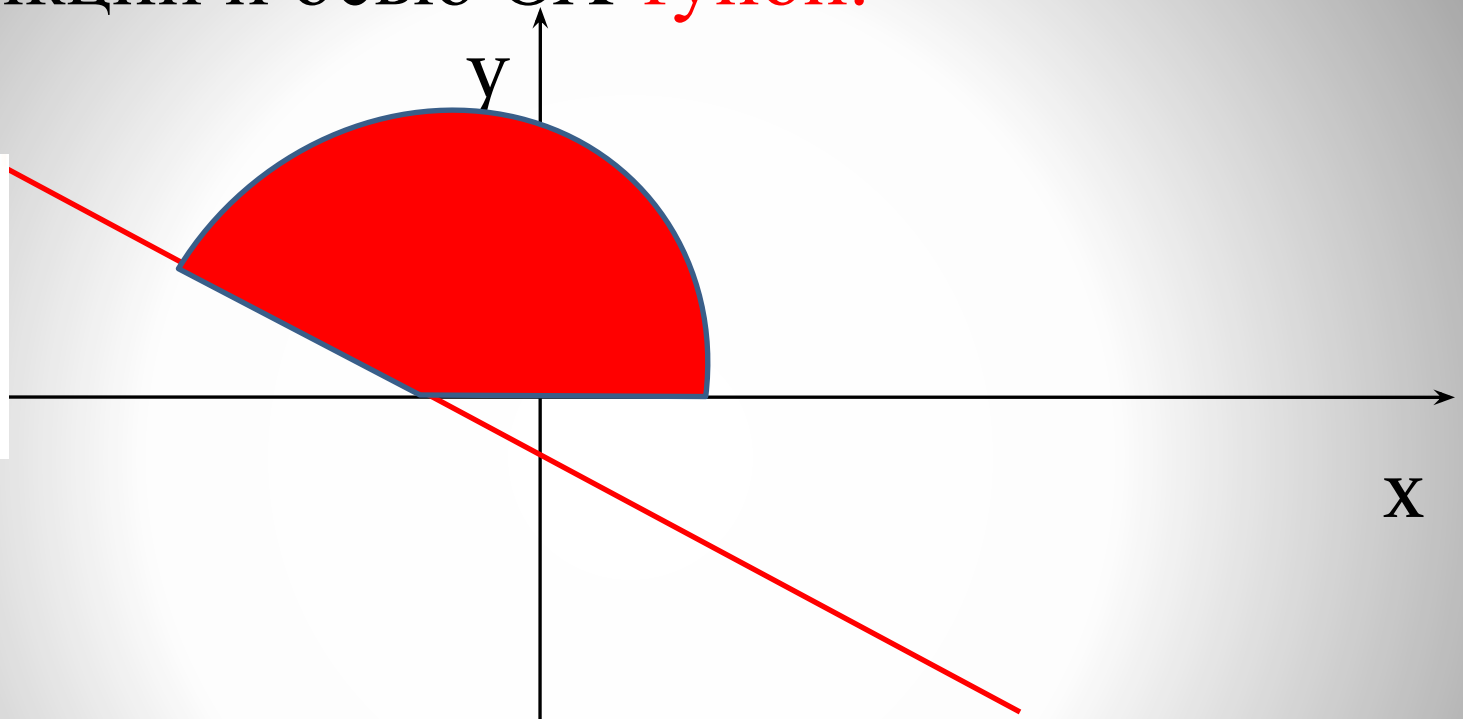

Если левая рука выше правой, то угловой коэффициент отрицательный (знак минус)

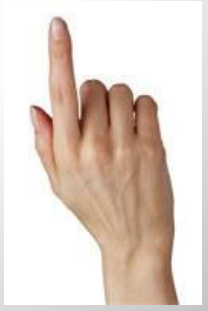

k = 0 - график параллелен оси ОХ

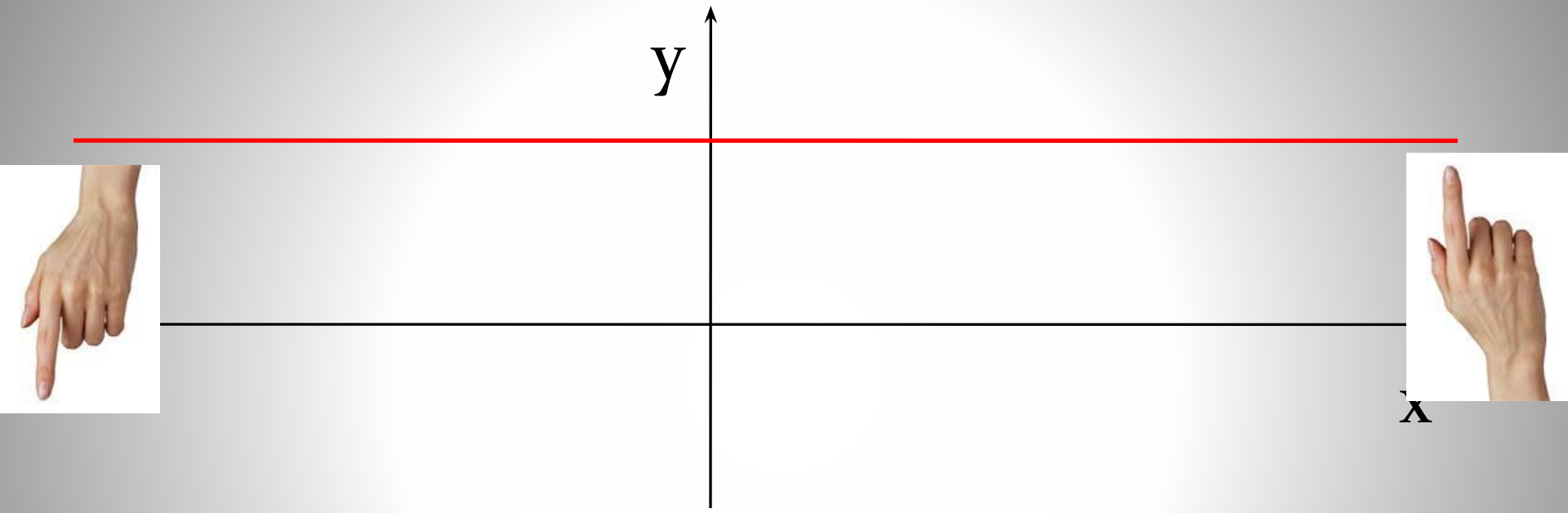

k = 0

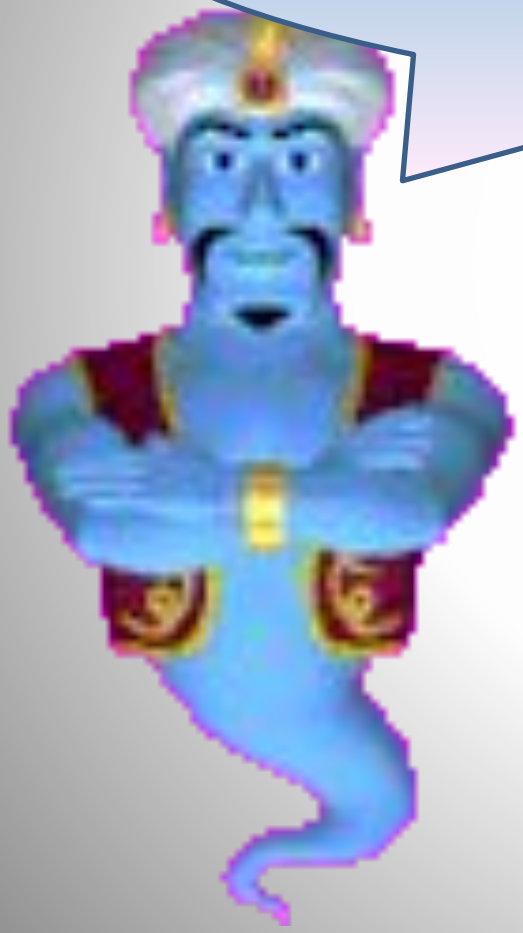

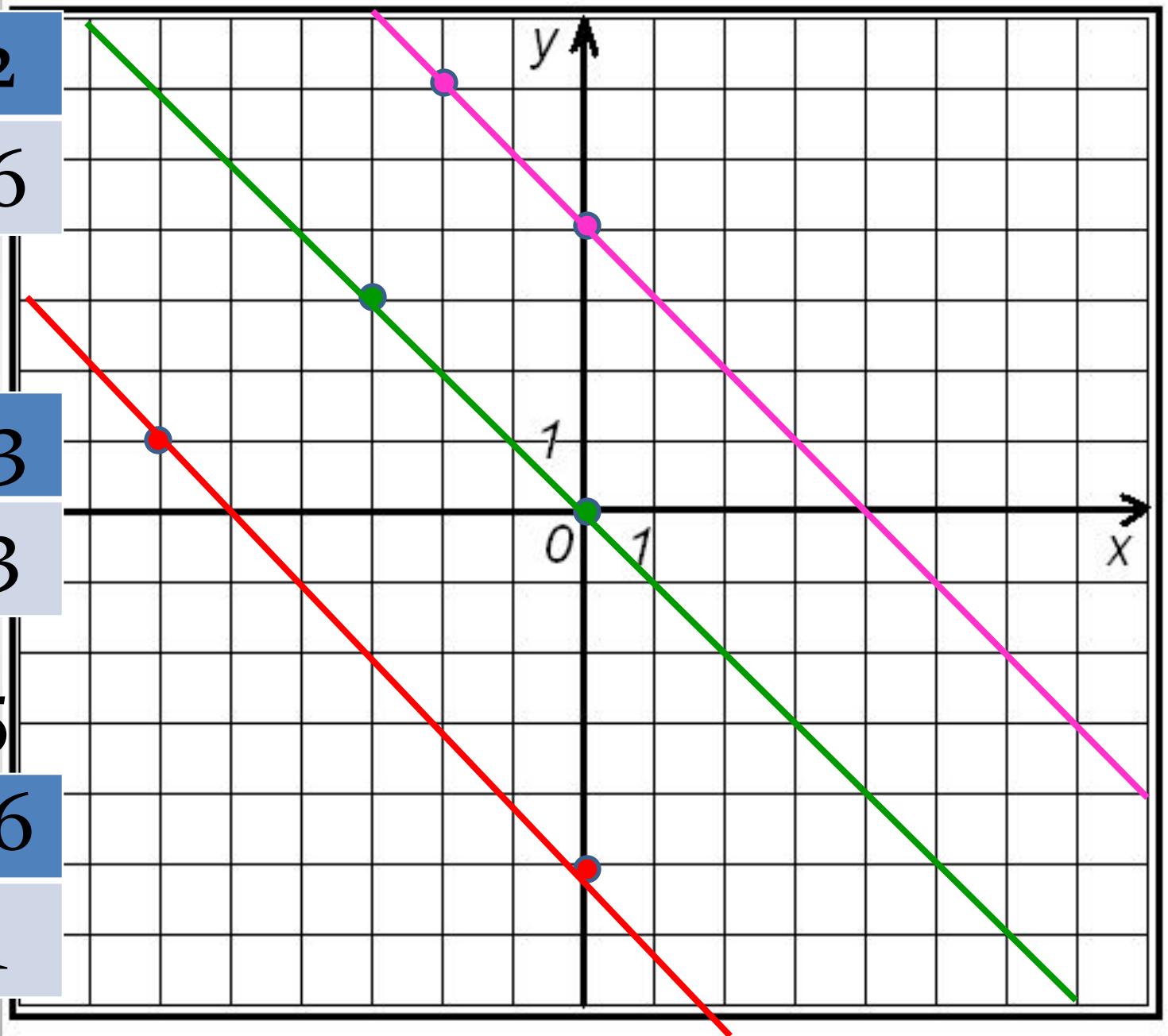

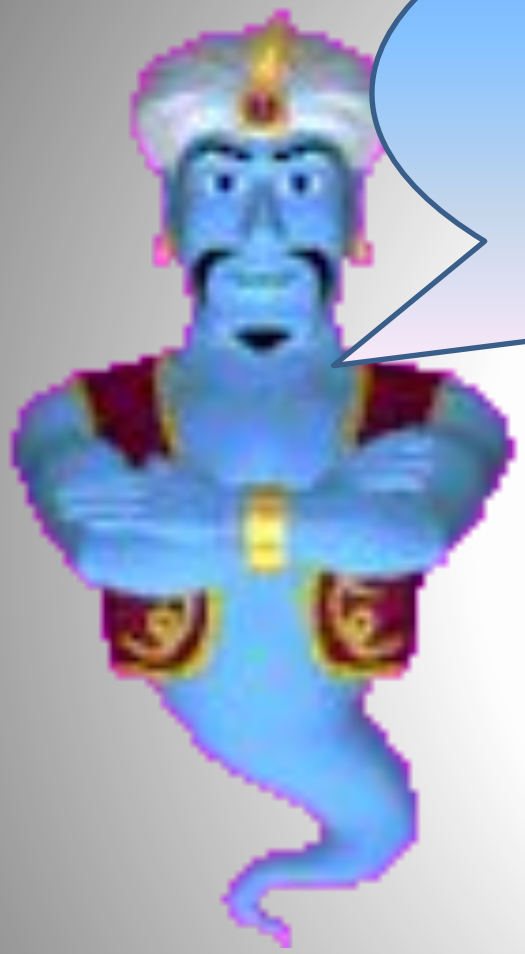

Построим несколько графиков линейных функций, у которых одинаковые угловые коэффициенты.

$y = -x + 4$

x	0	-2
y	4	6

$y = -x$

x	0	-3
y	0	3

$y = -x - 5$

x	0	-6
y	-5	1

Если у линейных функций угловой коэффициент одинаковый, то их графики параллельны!

$y = -3x + 4$

x	0	-1
y	4	7

$y = x + 4$

x	0	2
y	4	6

$y = 2x + 4$

x	0	1
y	4	6

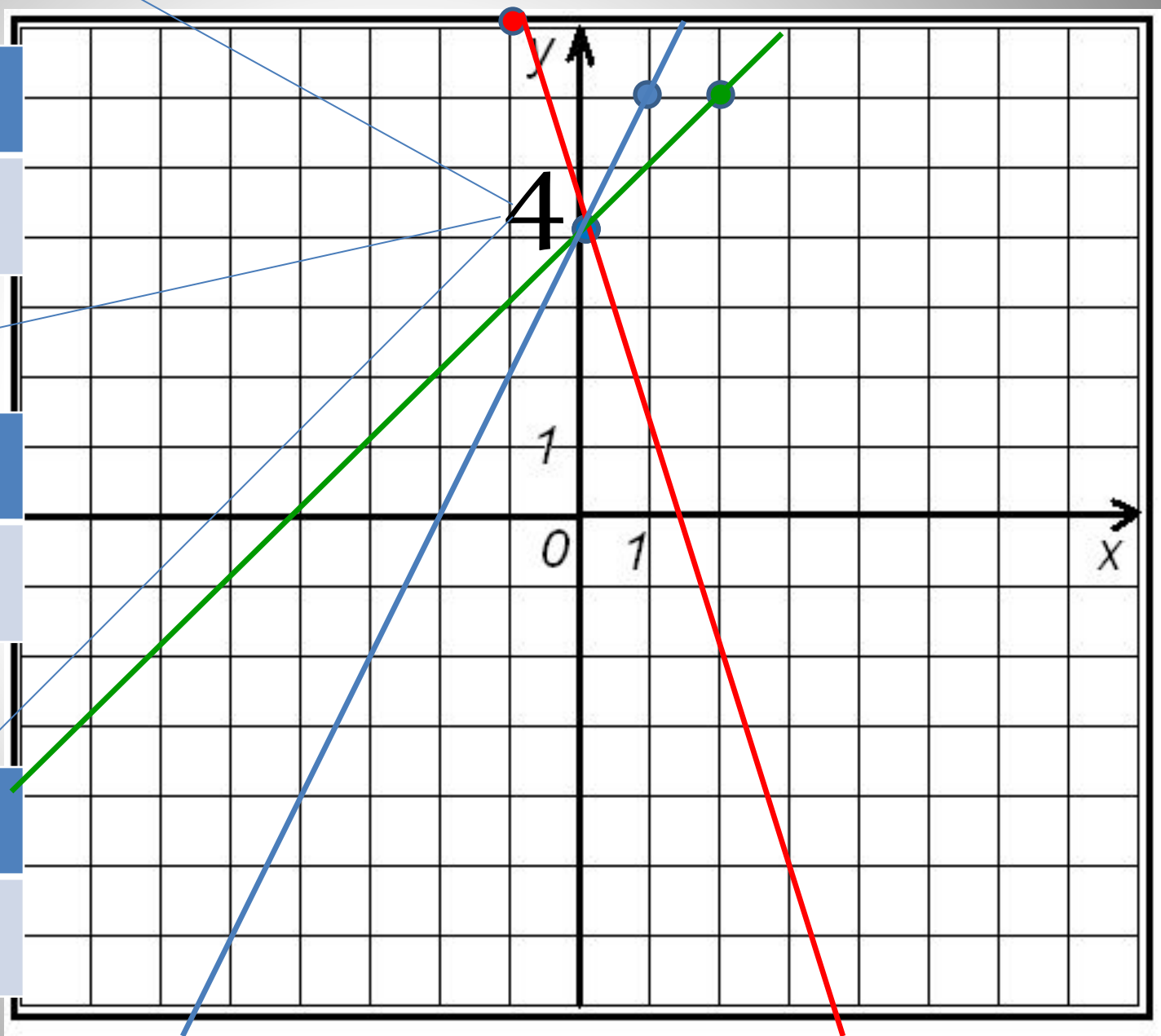

График линейной функции пересекает ось OY в точке

(o;b).

$$x = o\ ,\ \ y = k \cdot x + b = k \cdot 0 + b = 0 + b = b.$$