«Моя математика» 1 класс

Урок 15

Тема урока: «Равенства и неравенства»

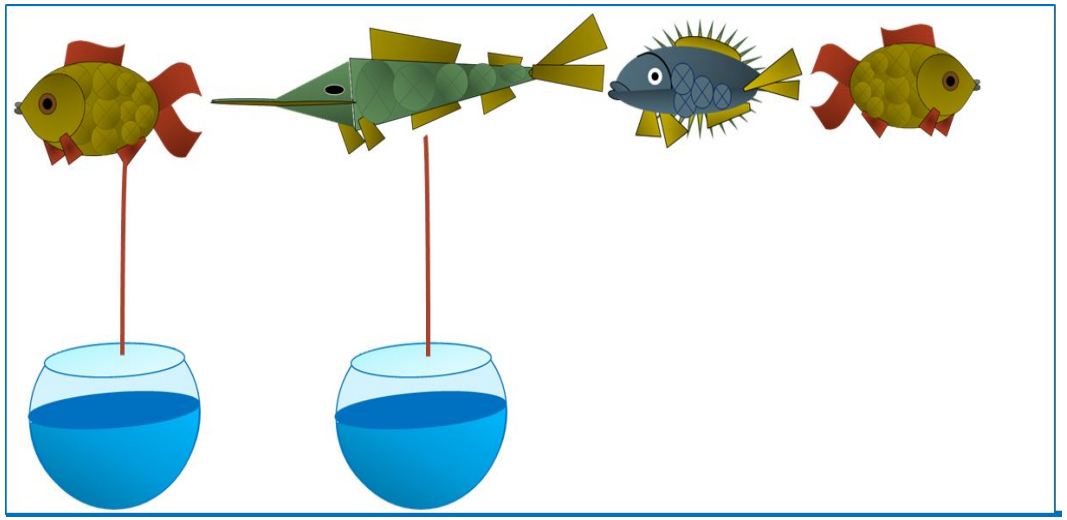

Советы учителю.

Презентация к уроку составлена на основе заданий, расположенных в учебнике. Рекомендую открыть учебник на странице с данным уроком, прочитать задания и просмотреть их в данной презентации в режиме демонстрации.

Внимание!

Некоторые задания можно выполнять интерактивно. Например, продолжить ряд, сравнить или вставить пропущенные числа. Для этого презентацию надо перевести в режим редактирования.

Урок 15. Равенства и неравенства

1. Сравни числа (**>** ,**<**, **=**)

1 ☐ **1** **1** ☐ **2** **2** ☐ **2** **2** ☐ **1**

> **<** **=**

Внимание!

Данное задание можно выполнить интерактивно.

Для этого презентацию надо перевести в режим редактирования.

Урок 15. Равенства и неравенства

ПРОВЕРЬ!

1. Сравни числа (**>** ,**<**, **=**)

1 ☐ **1** **1** ☐ **2** **2** ☐ **2** **2** ☐ **1**

> **<** **=**

Урок 15. Равенства и неравенства

1. Сравни числа (**>** ,**<**, **=**)

1 $\boxed{=}$ **1** **1** $\boxed{<}$ **2** **2** $\boxed{=}$ **2** **2** $\boxed{>}$ **1**

> **<** **=**

? На какие группы можно разбить эти записи?

! **Это-равенства**

! **Это-неравенства**

? Какие названия к ним можно придумать?

Урок 15. Равенства и неравенства

2. Катя записала равенства, а Петя - неравенства. Прочитай сначала записи Кати, а потом – записи Пети.

1 = 1 **1 < 2** **2 = 2** **2 > 1**

Катя

Петя

! Это-равенства

! Это-неравенства

Урок 15. Равенства и неравенства

3.

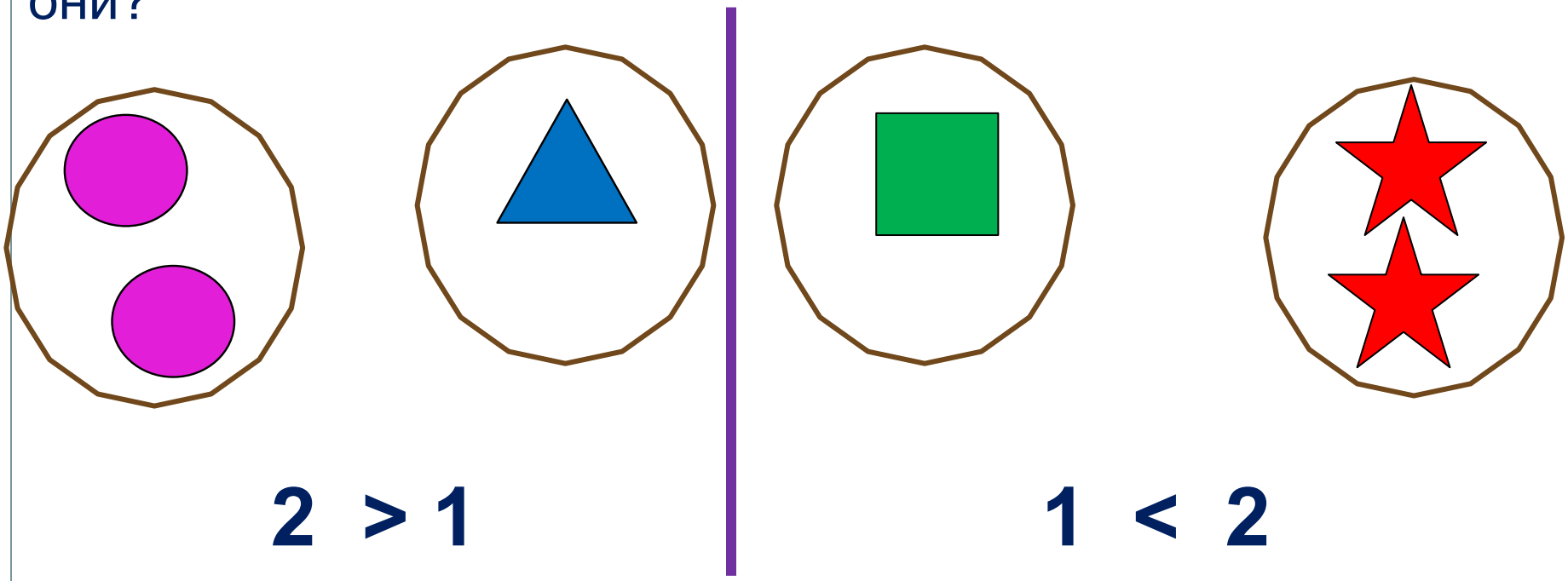

Вова составил неравенства к рисункам. Верные ли они?

Внимание!

Данное задание можно выполнить интерактивно.

Для этого в режиме демонстрации можно воспользоваться инструментом перо или ручка.

Урок 15. Равенства и неравенства

ПРОВЕРЬ!

3. Вова составил неравенства к рисункам. Верные ли они?

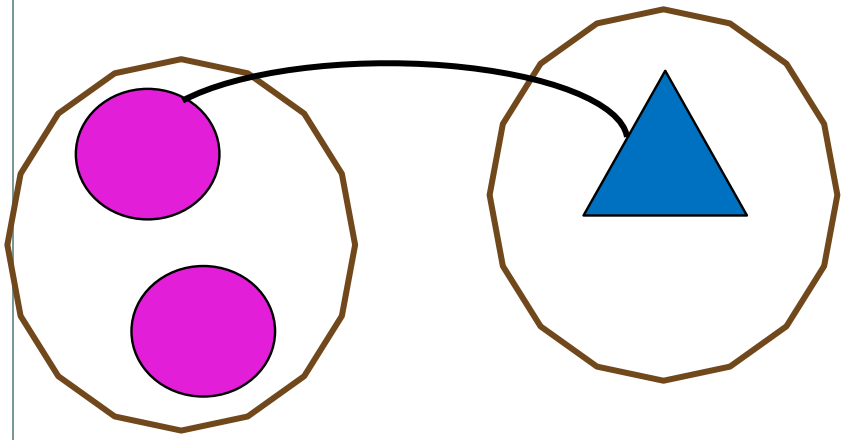

2 > 1

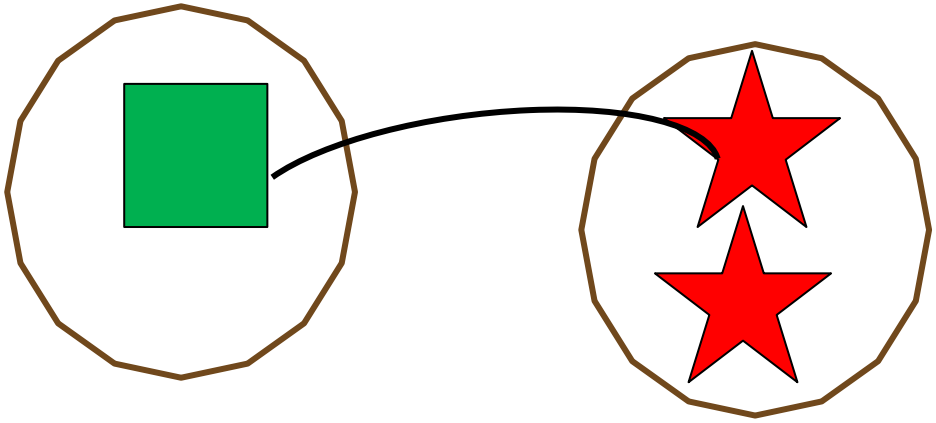

1 < 2

Урок 15. Равенства и неравенства

Повторение написания цифры 1 и цифры 2.

Число один записывают знаком - цифрой 1.

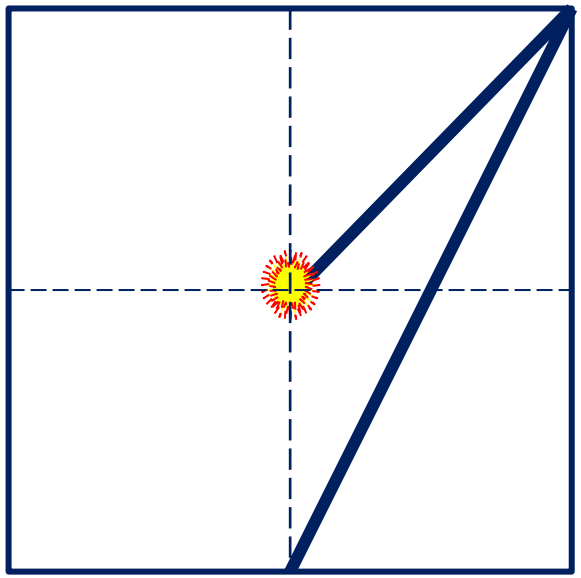

Число два записывают знаком - цифрой 2.

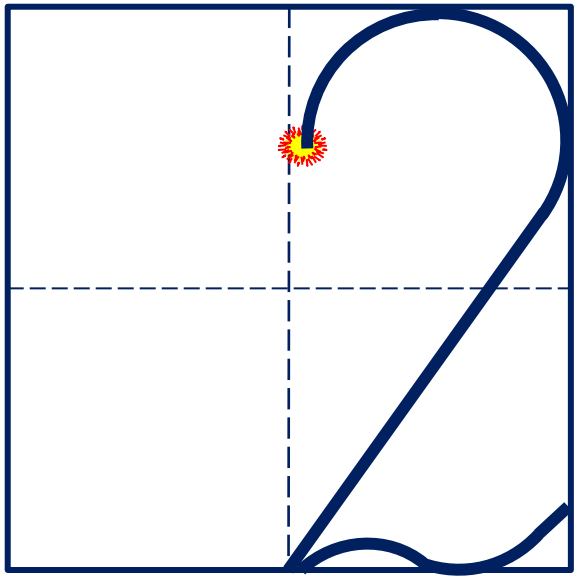

Урок 15. Равенства и неравенства

4. Все ли равенства здесь верные?

1 = 1	2 = 1	2 = 2

Замени знак «**=**» на знак «**>**» или «**<**» в неверном равенстве. У тебя должно получиться верное неравенство.

>	<

Внимание!

Данное задание можно выполнить интерактивно.

Для этого презентацию надо перевести в режим редактирования.

Урок 15. Равенства и неравенства

5. Преврати записи Кати в верные равенства и неравенства. Запиши в «окошках» нужные числа.

1 = 1 | 2 > □ | □ > 1

1 1 2 2 2

Внимание!

Данное задание можно выполнить интерактивно.

Для этого презентацию надо перевести в режим редактирования.

Урок 15. Равенства и неравенства

6.

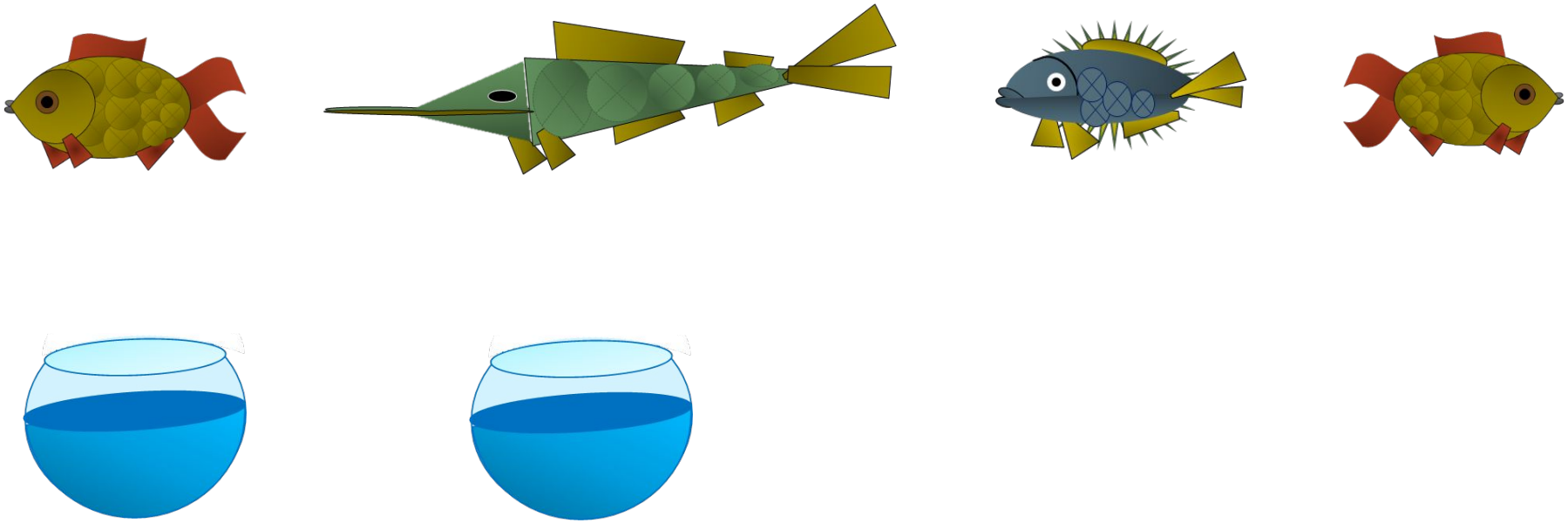

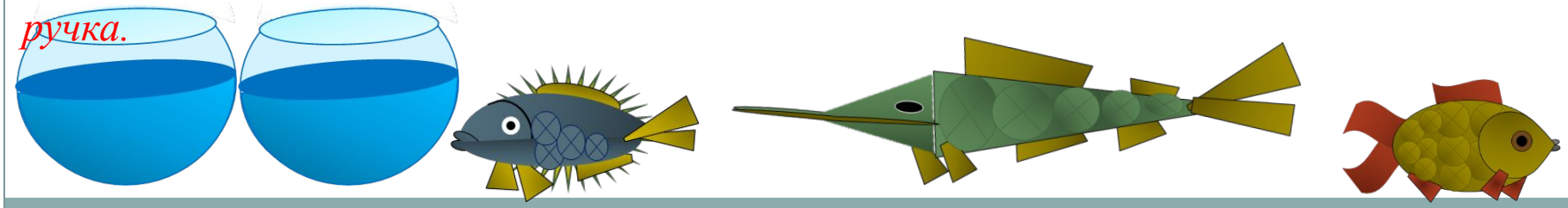

Петя нарисовал аквариумы для рыбок. Как изменить рисунок, чтобы рыбок и аквариумов стало поровну.

Внимание!

Данное задание можно выполнить интерактивно.

Для этого в режиме демонстрации можно воспользоваться инструментом перо или ручка.

Урок 15. Равенства и неравенства

6. Петя нарисовал аквариумы для рыбок. Как изменить рисунок, чтобы рыбок и аквариумов стало поровну.

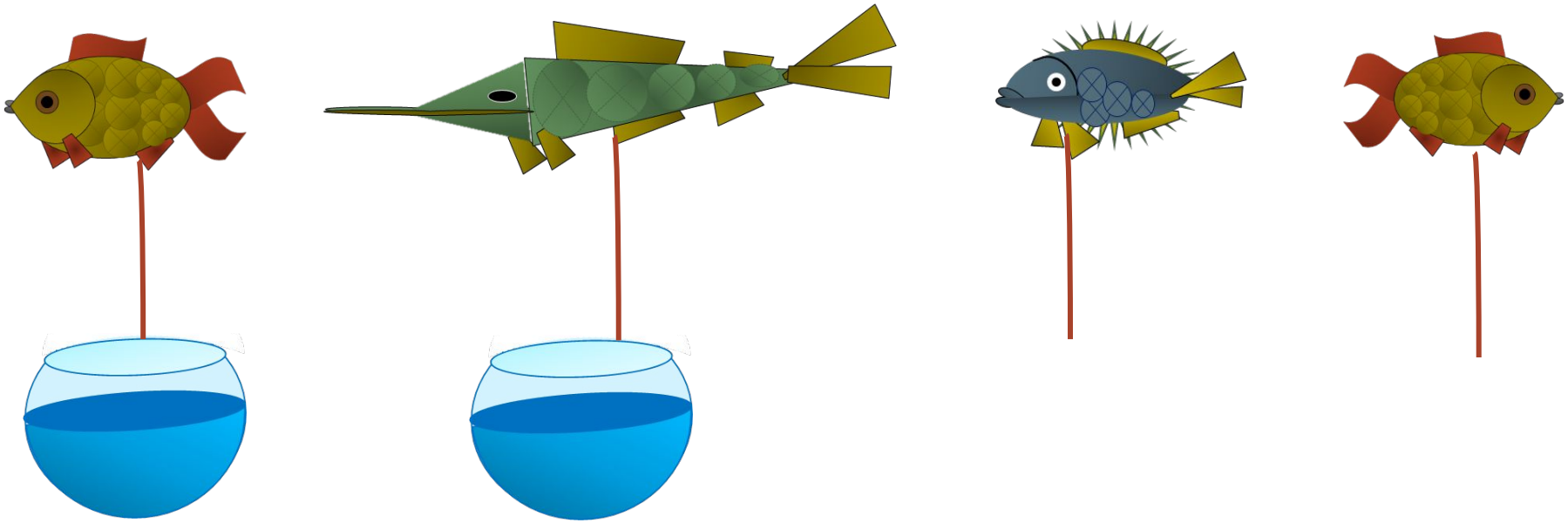

ПРОВЕРЬ!

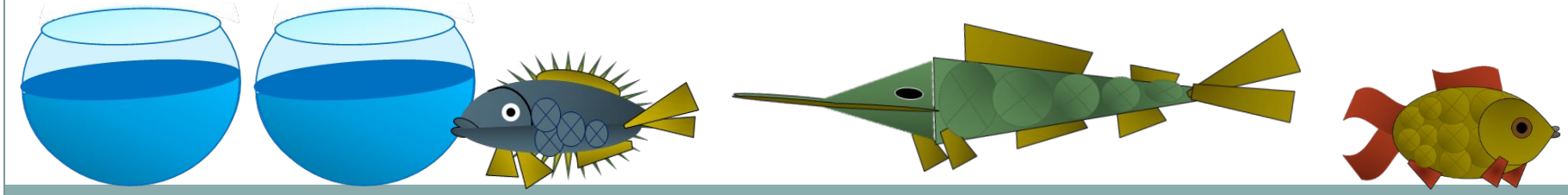

Урок 15. Равенства и неравенства

6. Петя нарисовал аквариумы для рыбок. Как изменить рисунок, чтобы рыбок и аквариумов стало поровну.

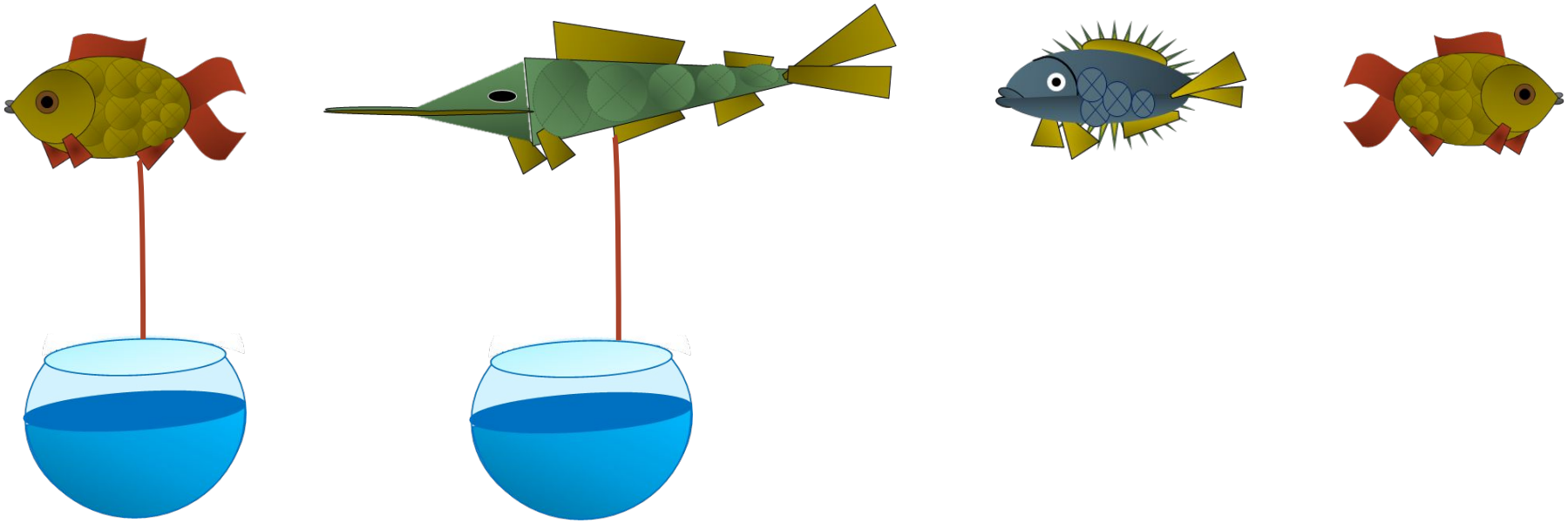

ПРОВЕРЬ!

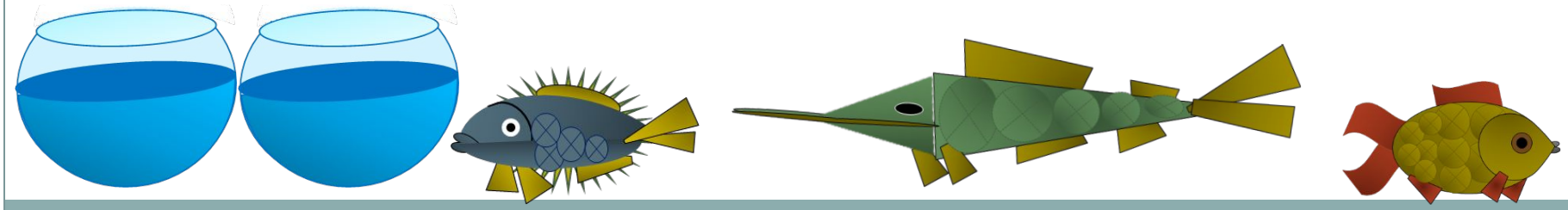

Урок 15. Равенства и неравенства

7*.

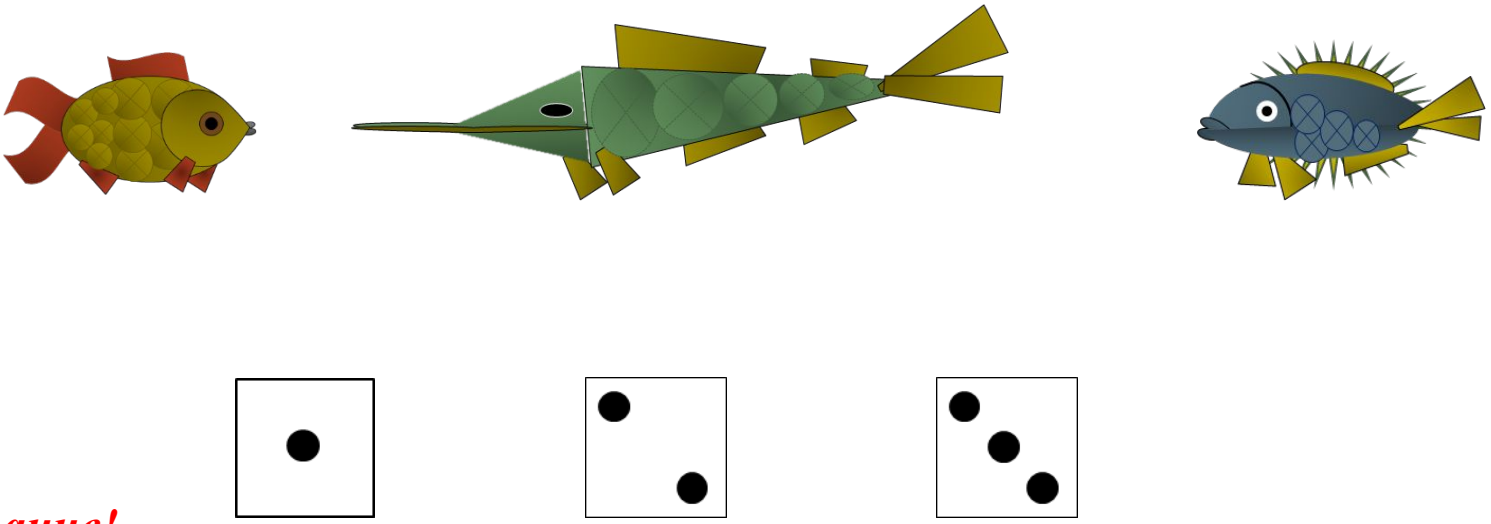

Вова поймал окуня, ерша и щуку. Окуня он поймал позже ерша, но раньше щуки. Покажи стрелками, в каком порядке он ловил рыб.

Внимание!

Данное задание можно выполнить интерактивно.

Для этого в режиме демонстрации можно воспользоваться инструментом перо или ручка.

Урок 15. Равенства и неравенства

7*.

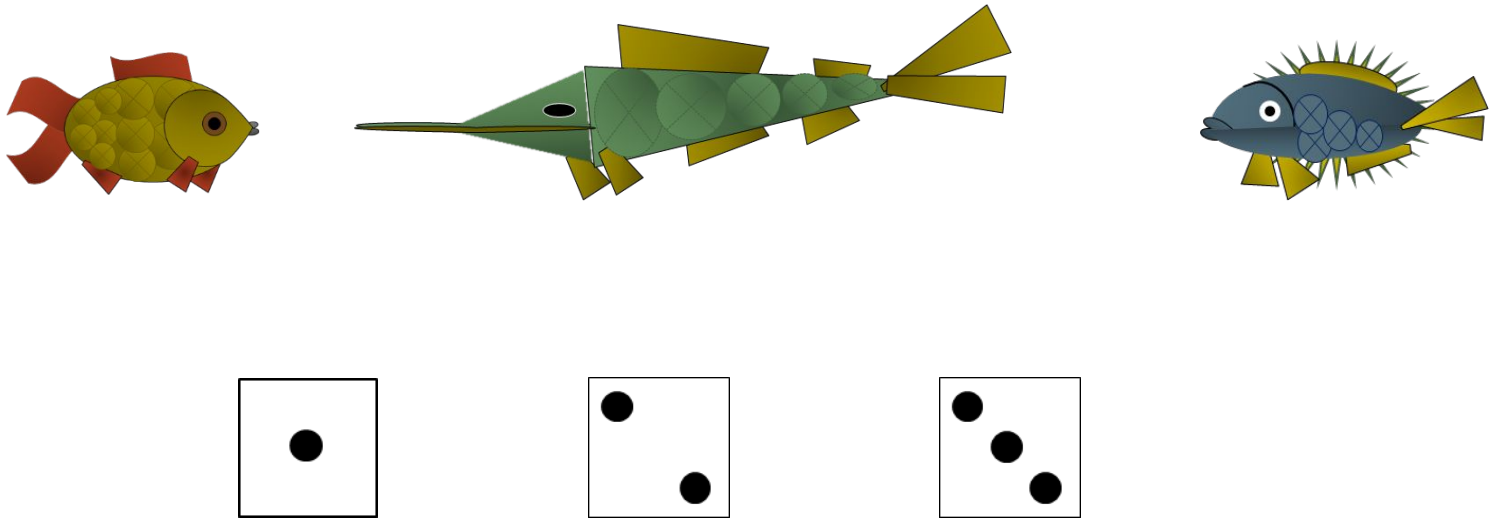

Вова поймал окуня, ерша и щуку. Окуня он поймал позже ерша, но раньше щуки. Покажи стрелками, в каком порядке он ловил рыб.

ПРОВЕРЬ!

Спасибо!