Маша пошла в магазин. Купила ручку и блокнот. Ручка стоила 6 рублей, блокнот -10 рублей. Сколько стоила

я поку

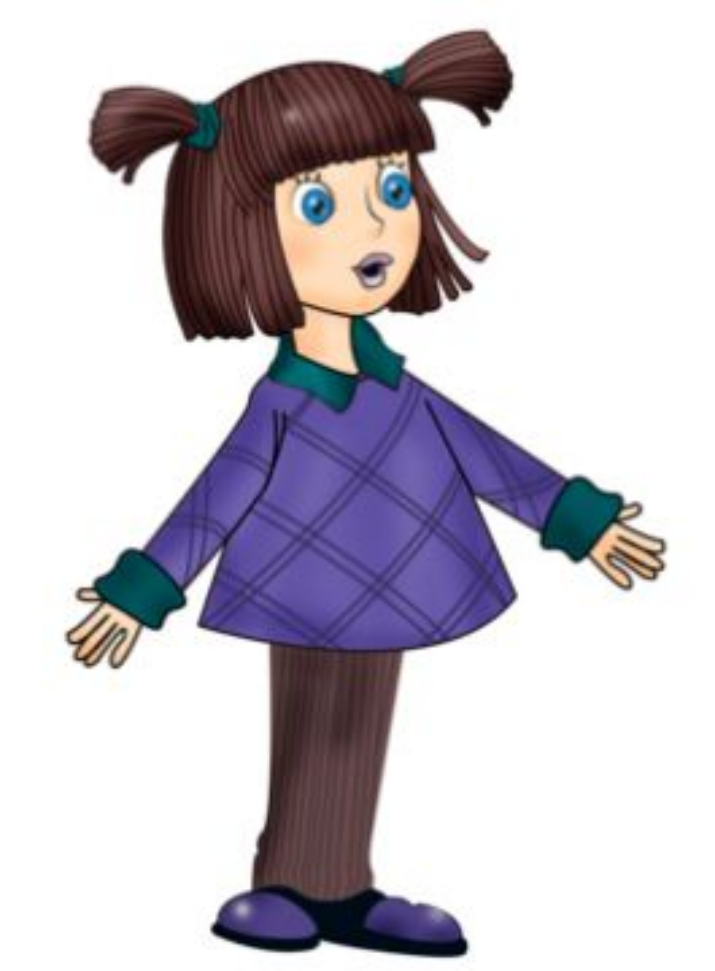

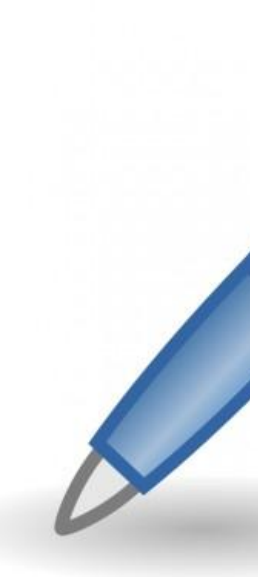

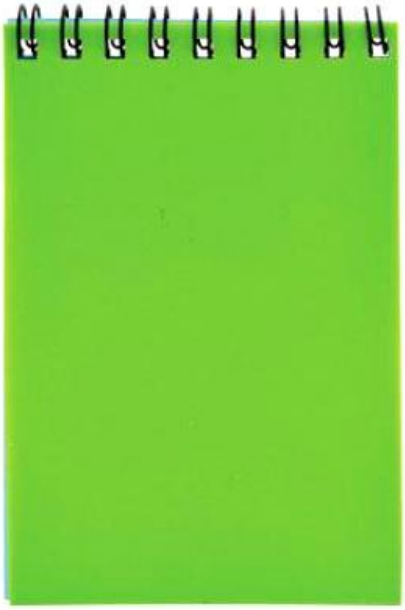

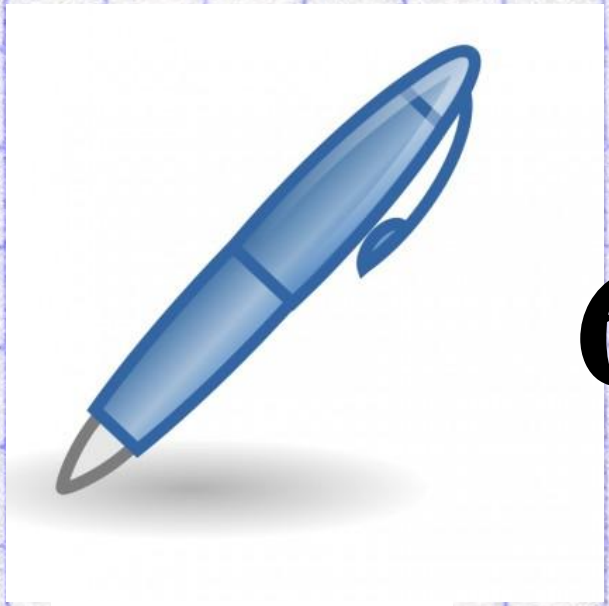

6 руб.

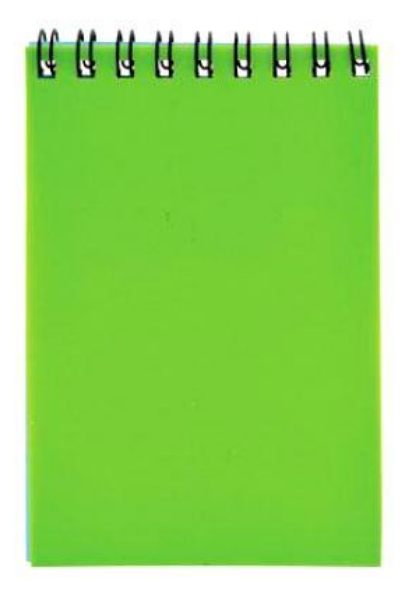

10 руб.

?

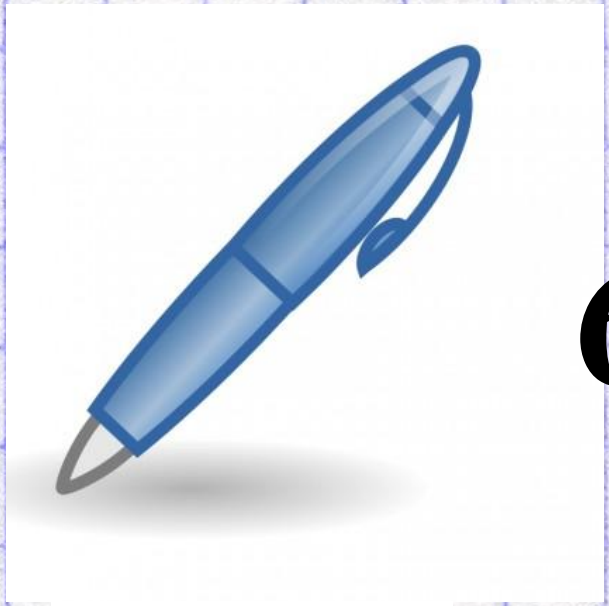

6 руб.

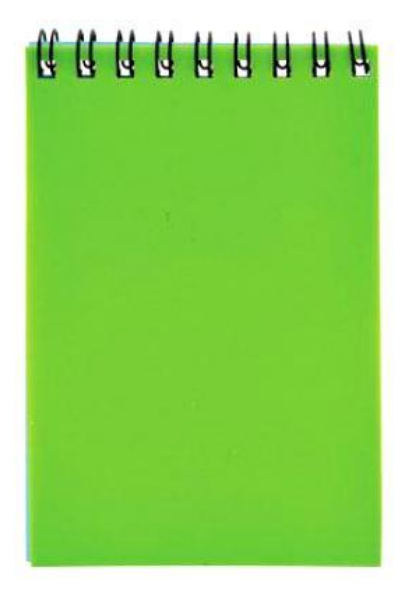

10 руб.

16 руб.

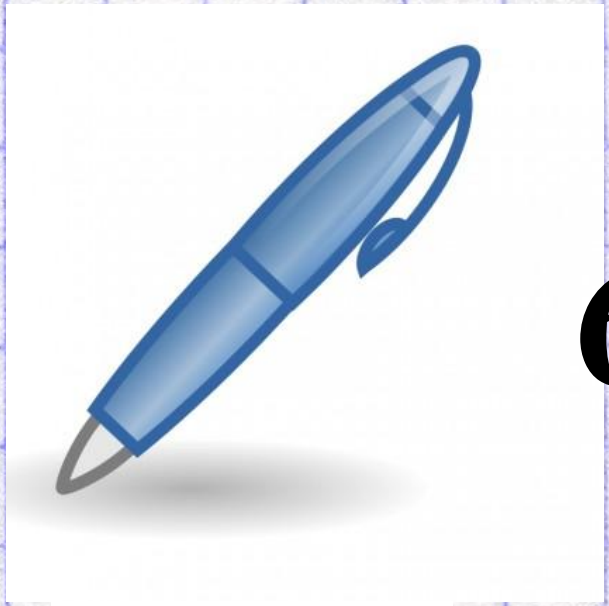

6 руб.

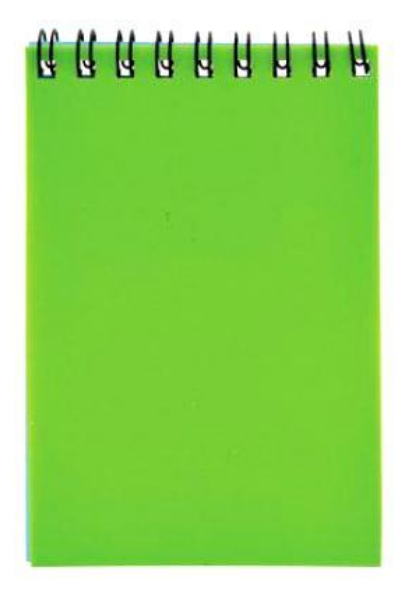

10 руб.

16 руб.

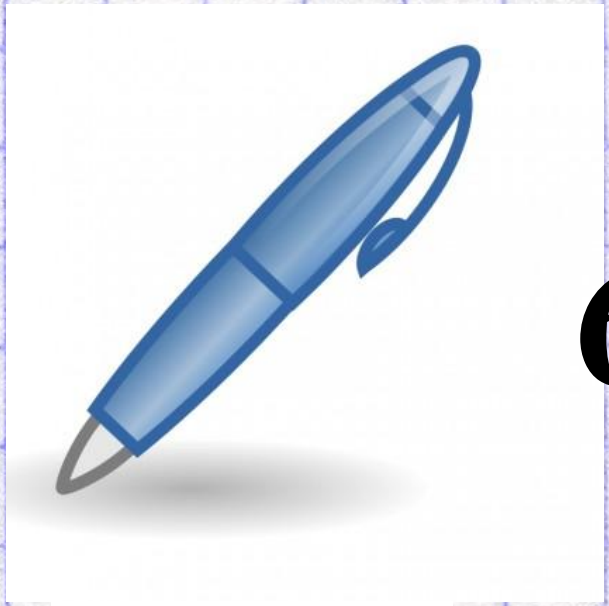

6 руб.

?

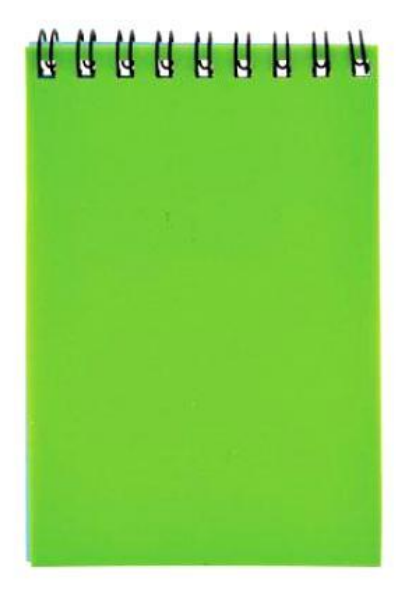

10 руб.

16 руб.