МАТЕМАТИЧЕСКИЙ АУКЦИОН

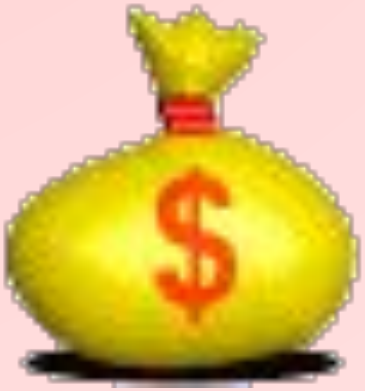

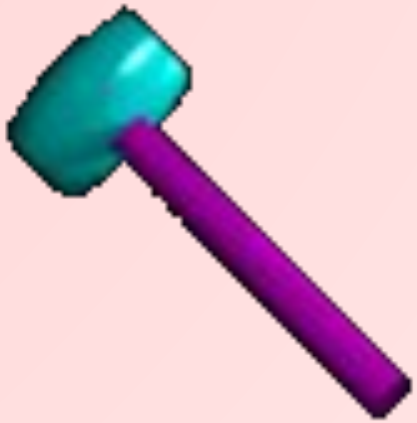

100 5 2 74 8 3

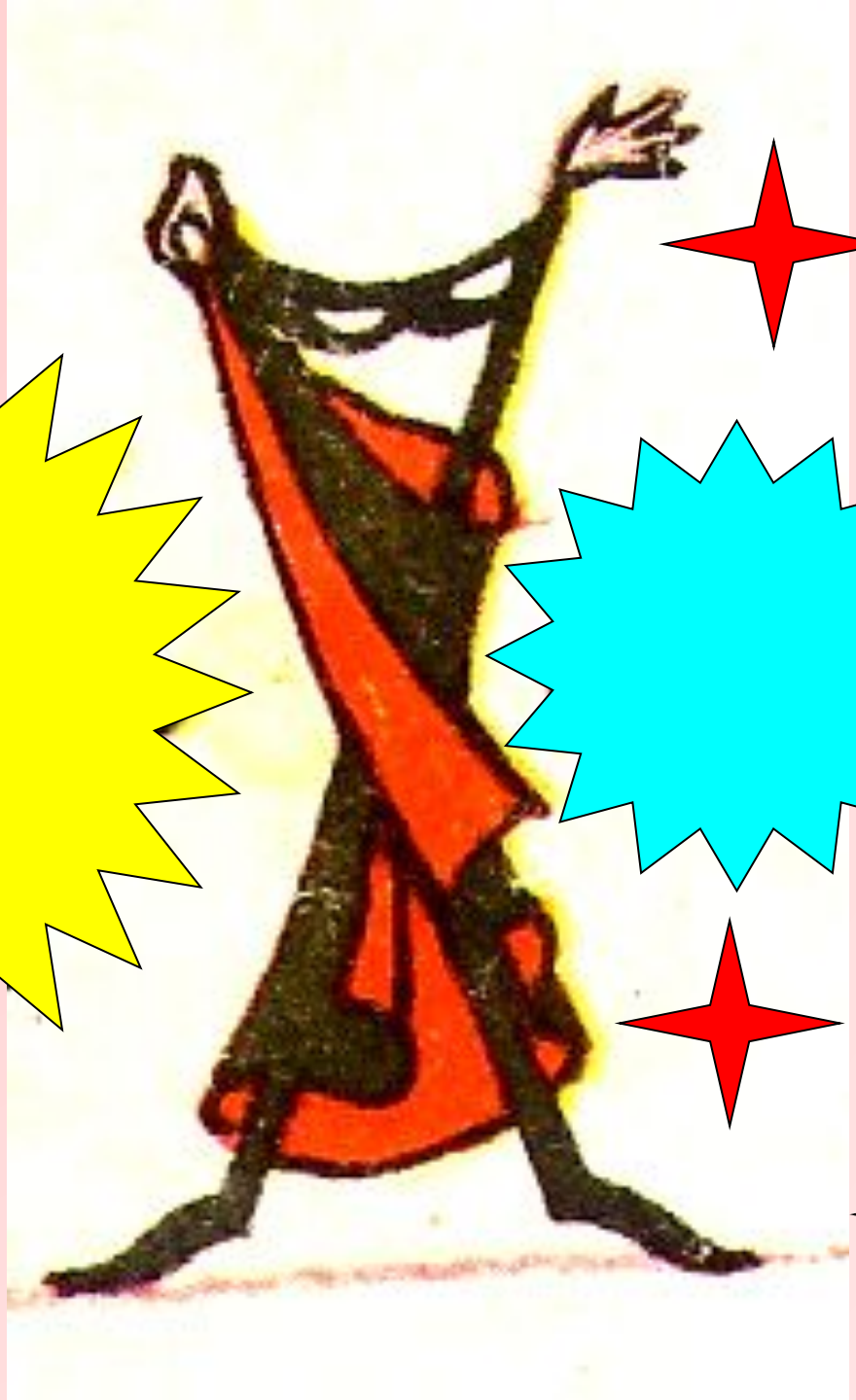

Лот № 1:

ЯХТА

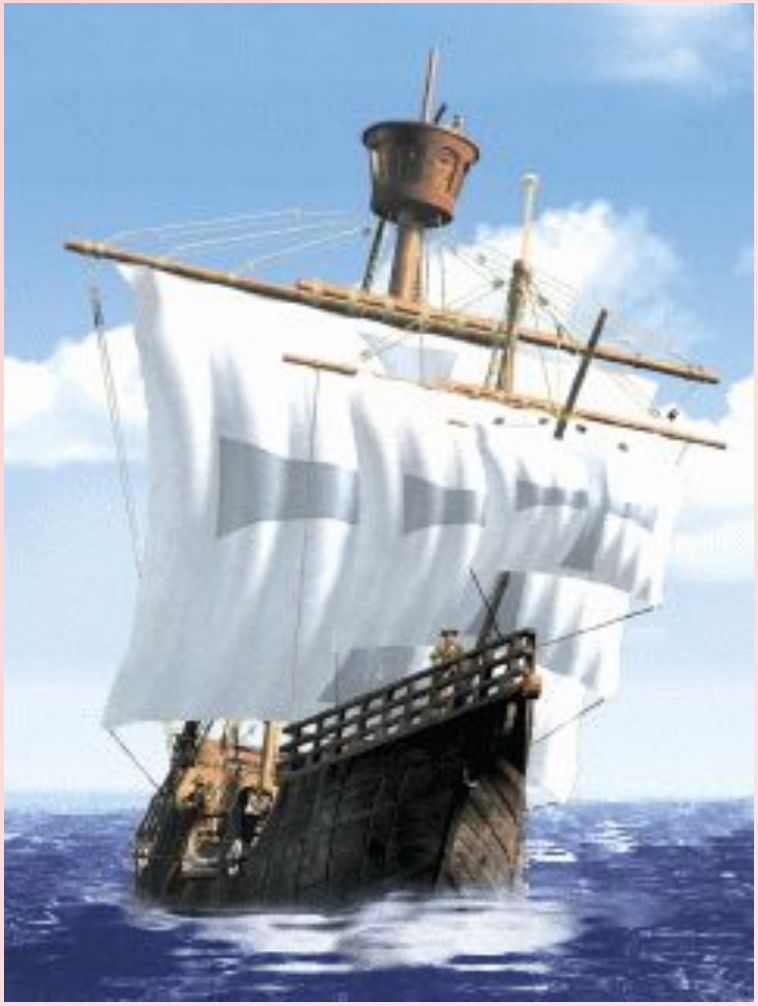

Скорость течения реки 2 км/ч. На сколько скорость яхты, плывущей по течению, больше ее скорости при движении против течения?

4 км/ч

Лот № 2:

МОНЕТА

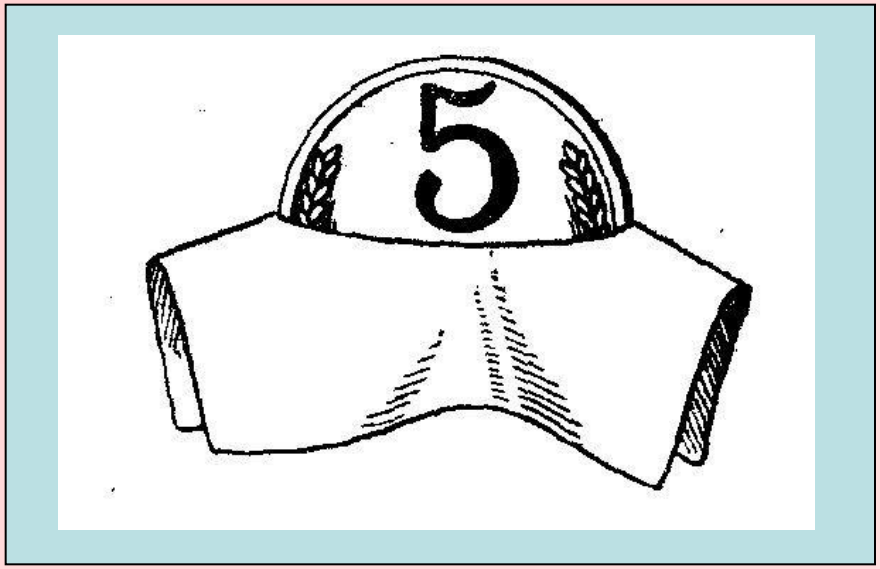

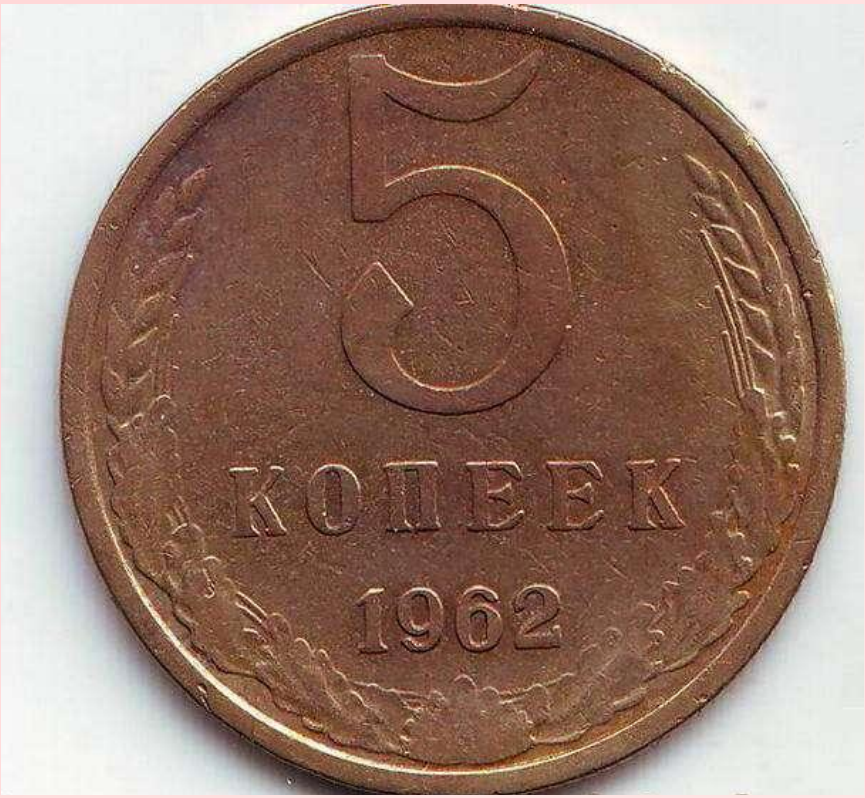

- Задача: продеть 5-копеечную монету в отверстие с 2-копеечную монету.

Лот № 3:

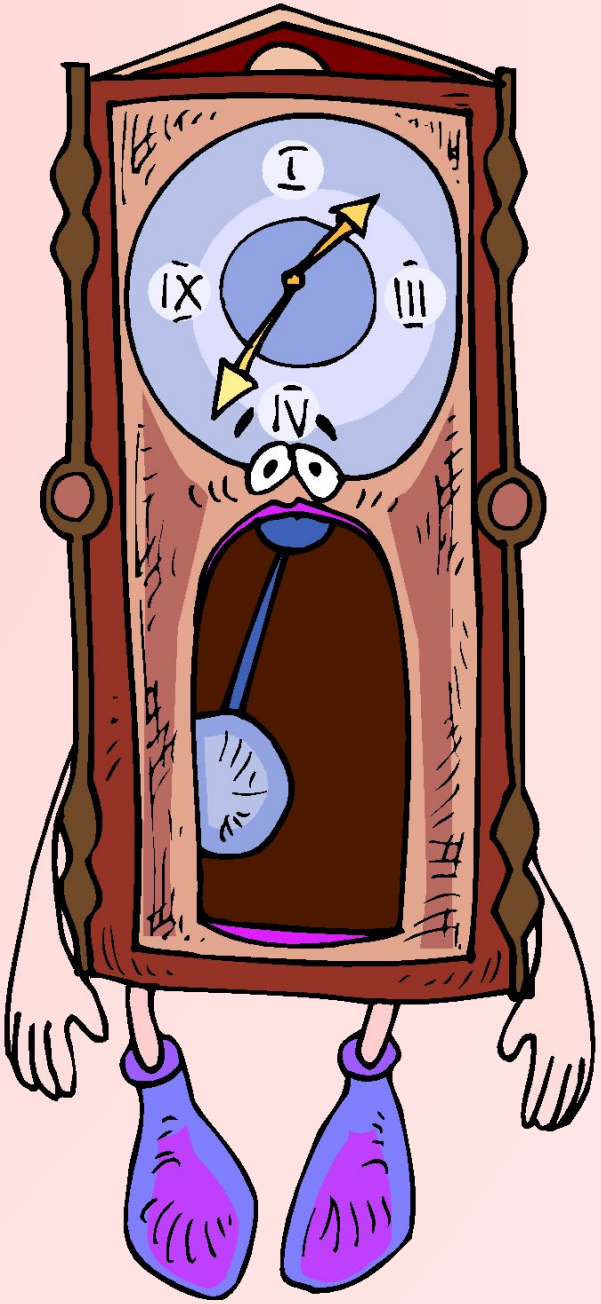

СТАРИННЫЕ ЧАСЫ

Эти часы имеют отличительную особенность – они отбивают 1 удар ровно за 1 сек. Сколько времени потребуется им, чтобы отбить 12 ч?

11 сек.

Лот № 4: Рафаэль "СИКСТИНСКАЯ МАДОННА"

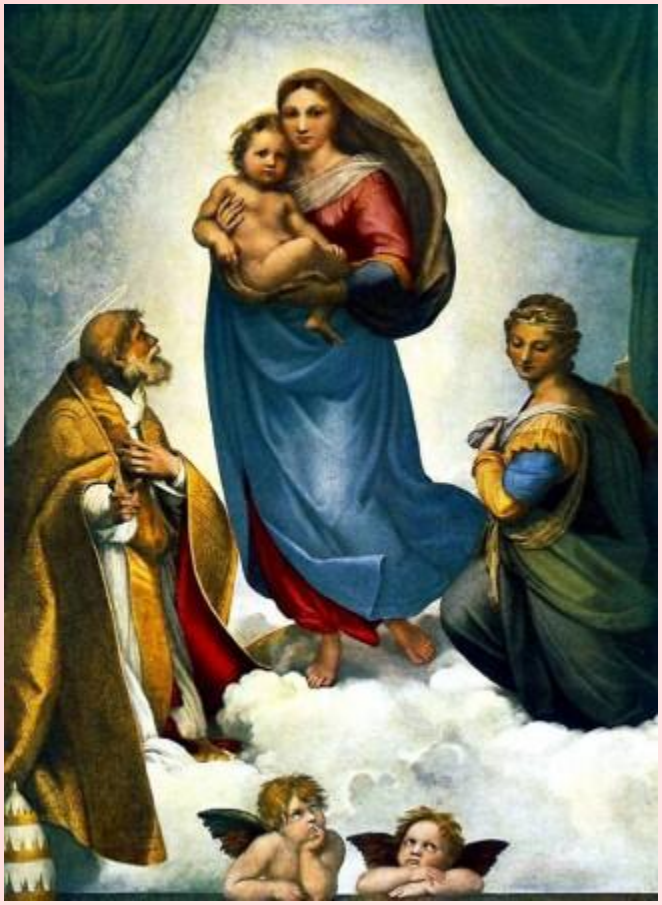

С каким числом связано название этой картины?

6

Лот № 5:

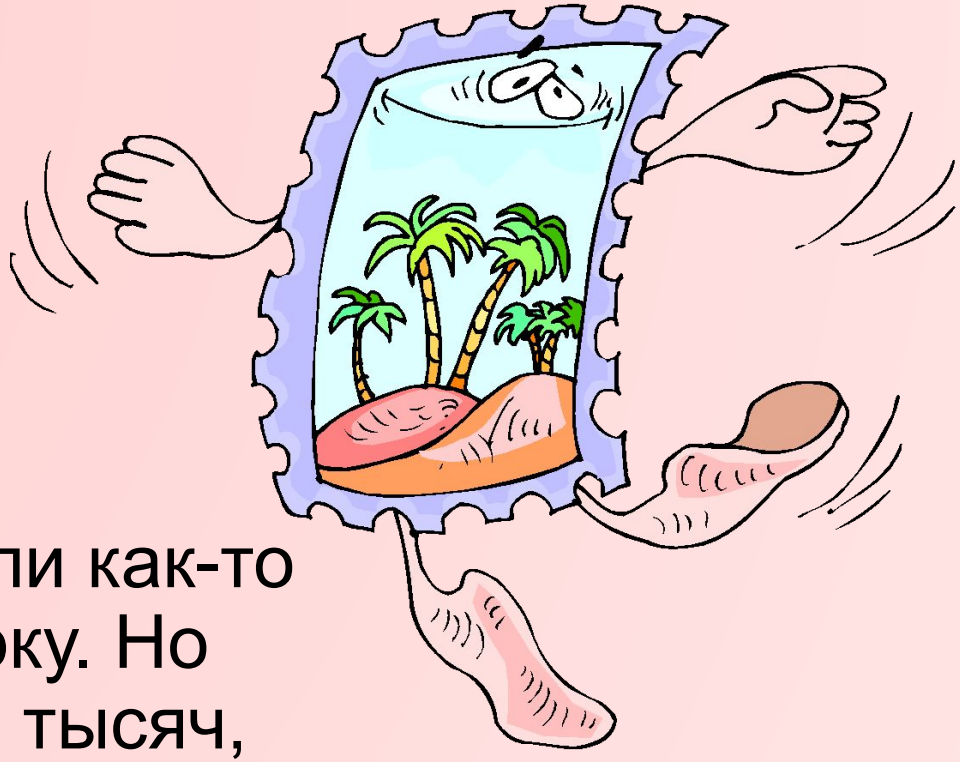

ПОЧТОВАЯ МАРКА

Два бизнесмена решили как-то купить почтовую марку. Но одному не хватило 2 тысяч, другому – 1400 долларов. Когда же они сложили вместе имеющиеся у них деньги, то оказалось, что им не хватает еще 400 долларов. Сколько стоит марка?

3 тыс. долларов

Лот № 6:

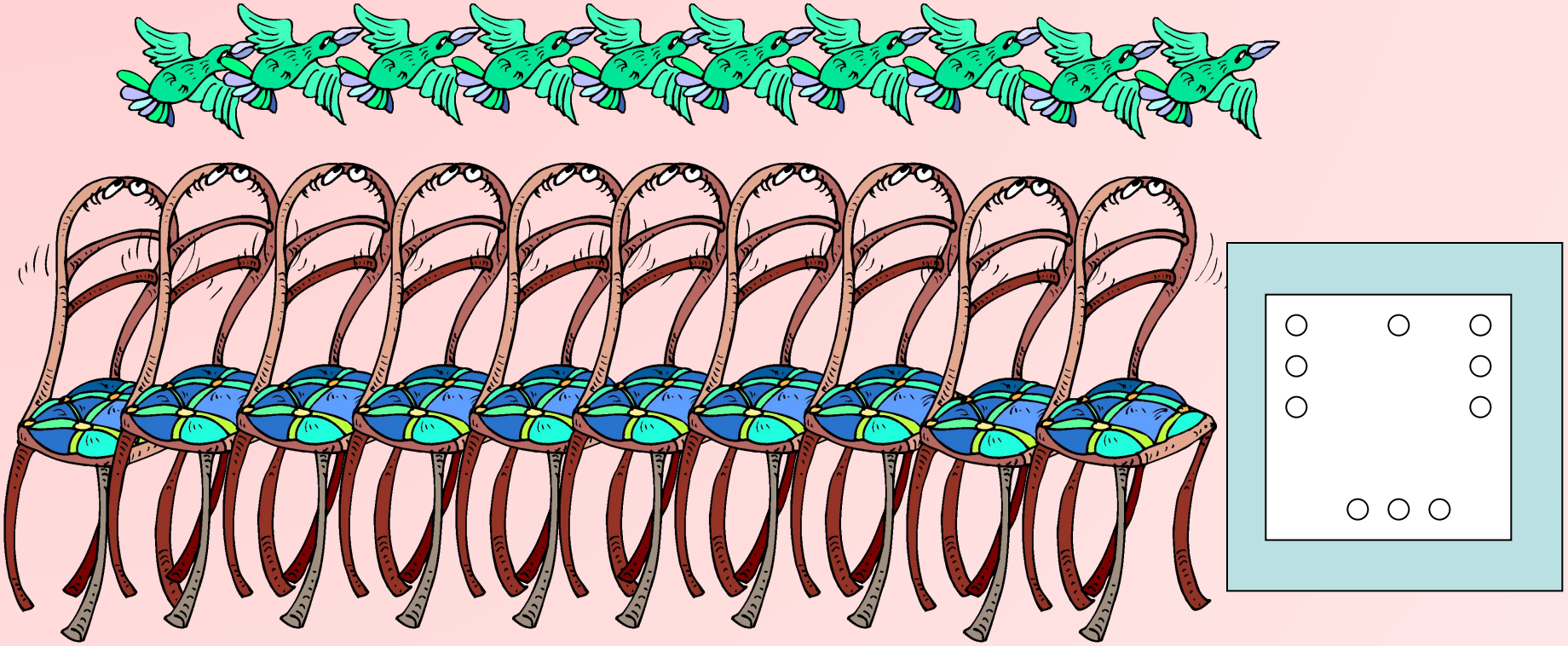

СТАРИННЫЙ МЕБЕЛЬНЫЙ ГАРНИТУР

Расставьте эти стулья вдоль стен квадратного зала так, чтобы у каждой стены стояло стульев поровну. Как это сделать?

Лот № 7:

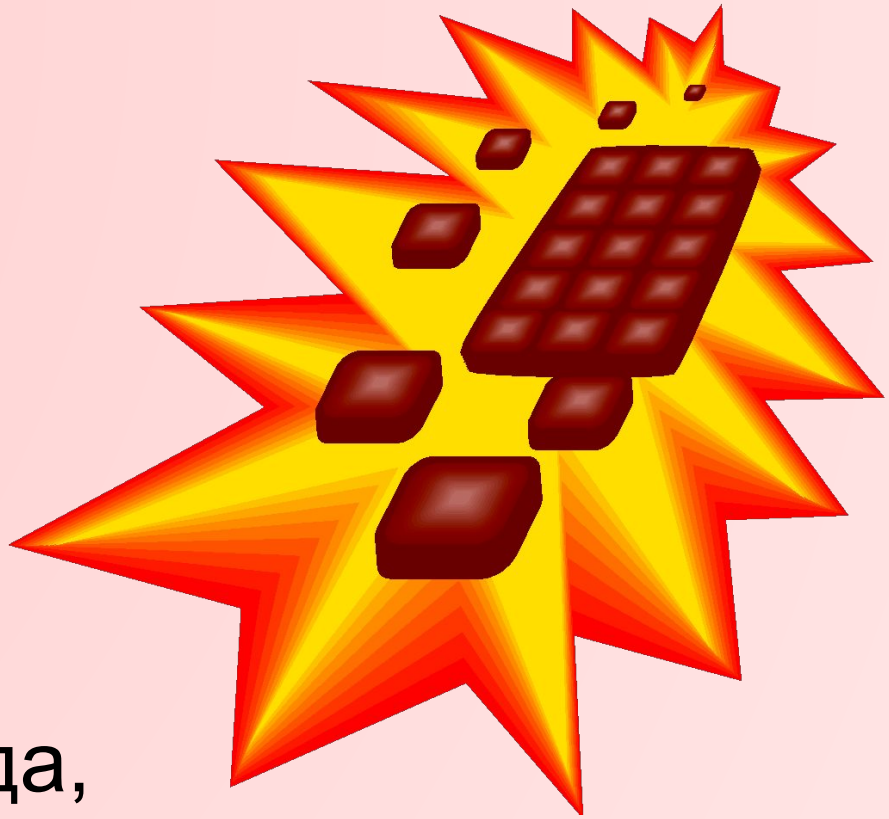

ПЛИТКА ШОКОЛАДА

Плитка настоящего английского шоколада, которая состоит из 6х10 долек. Сколько разломов нужно сделать, чтобы разделить эту плитку на квадратные дольки?

59

Благодарю за участи

в математическом

аукционе!