МАОУ «Давыдовская гимназия»
Орехово- Зуевского района
Московской области

Математический бой

(5 - 6 классы)

Через тернии к звёздам

Авторы : Кирьянова Г. М., Владимирова О. Г., Сахарова Л. И.

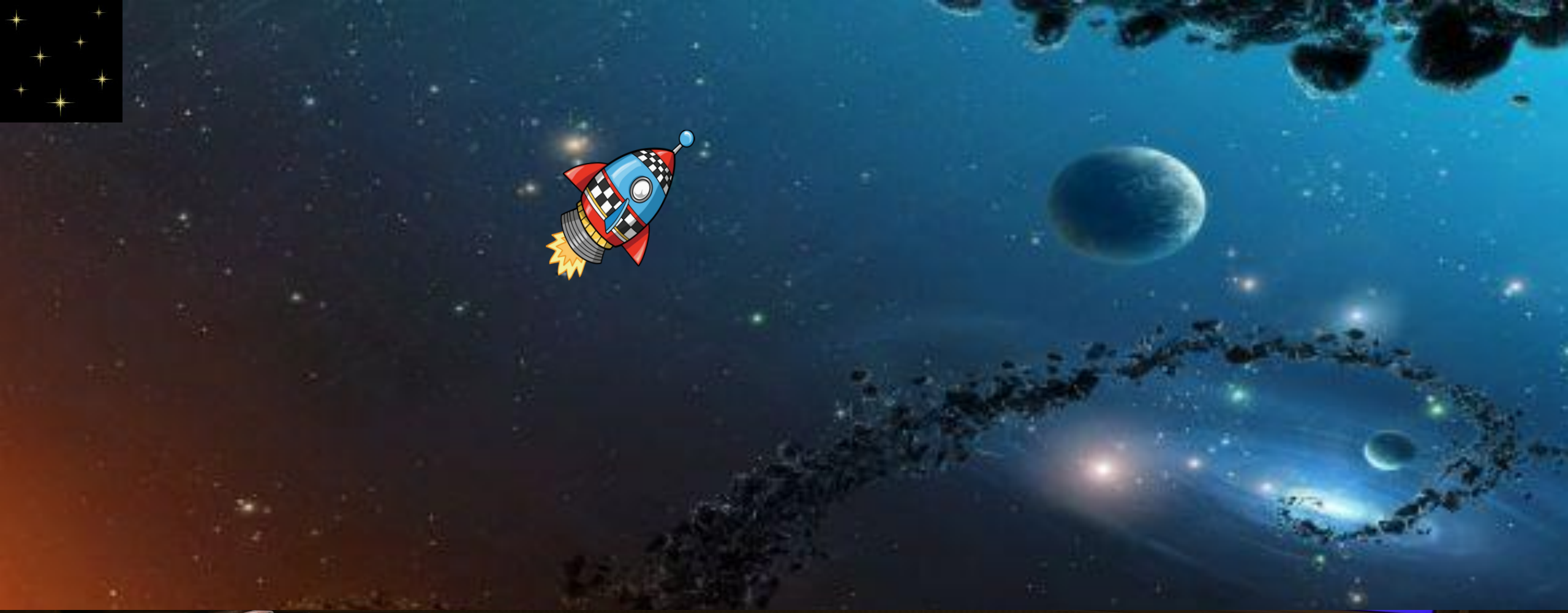

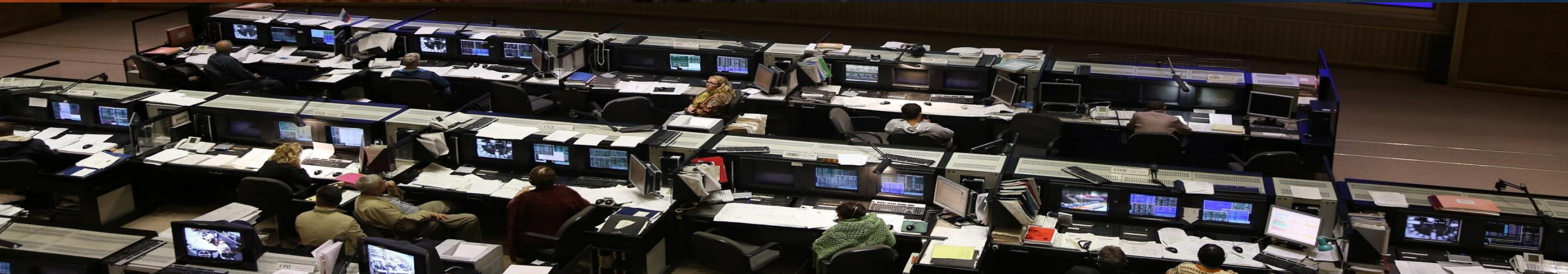

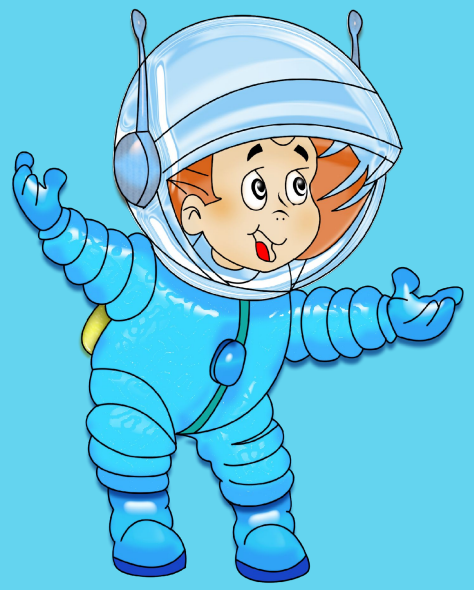

Сколько разных букв в названии нашей страны?

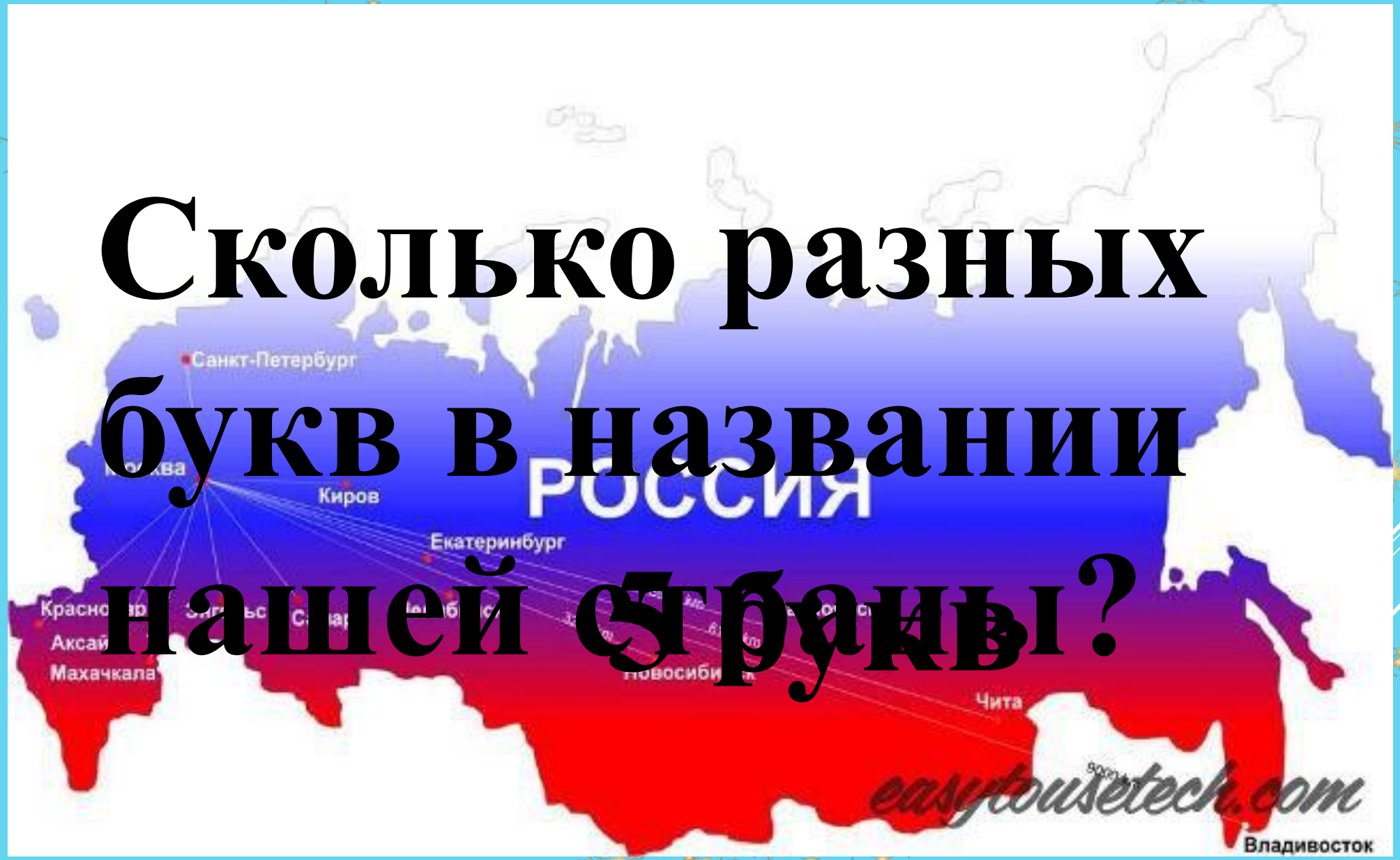

7 + 5 = 12

ДВЕНАДЦАТЬ

К семи прибавить пять. Как правильно записать: одиннадцать или адиннадцать?

Двое играли в шахматы 4 часа. Сколько времени играл каждый?

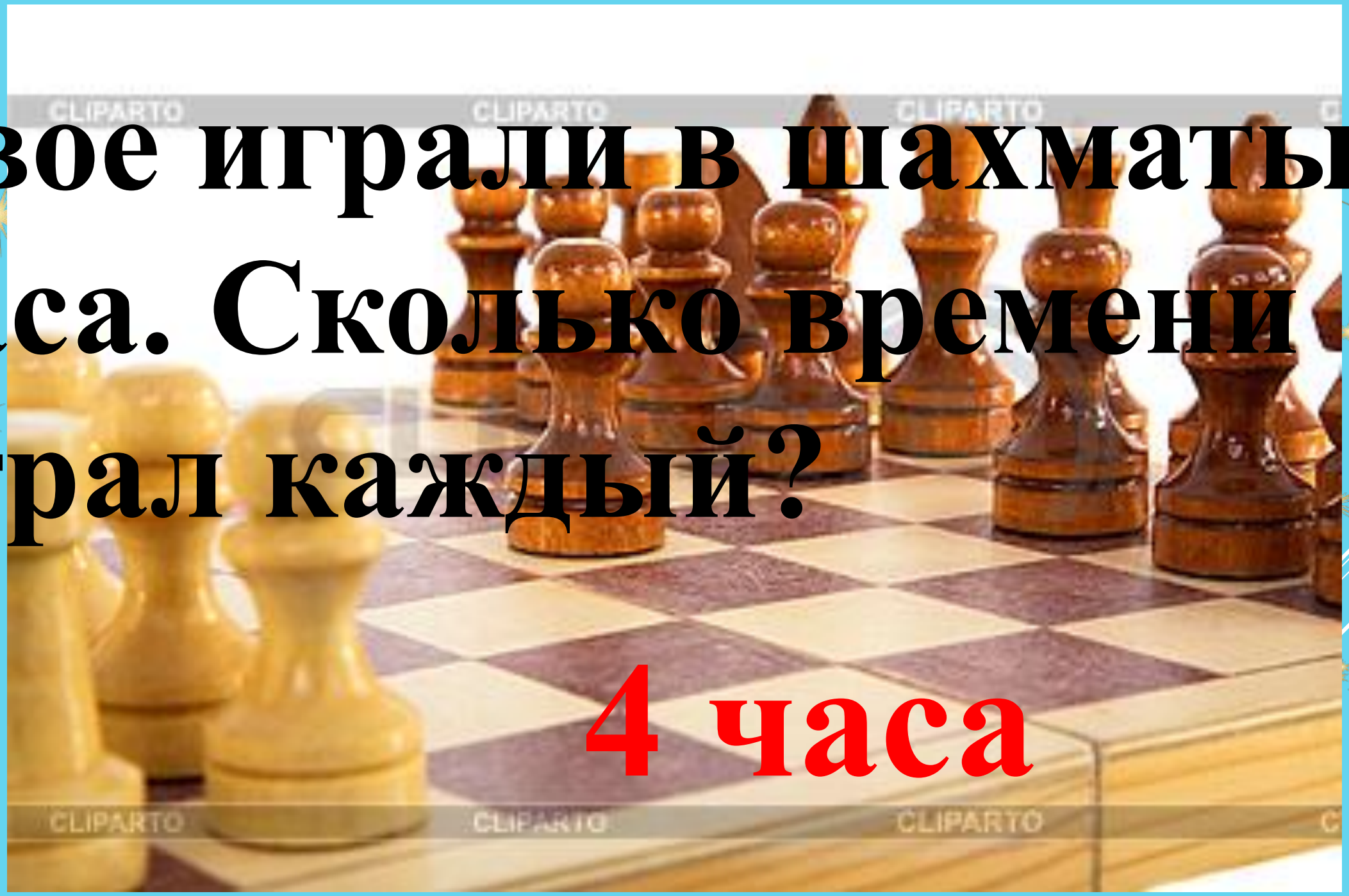

4 часа

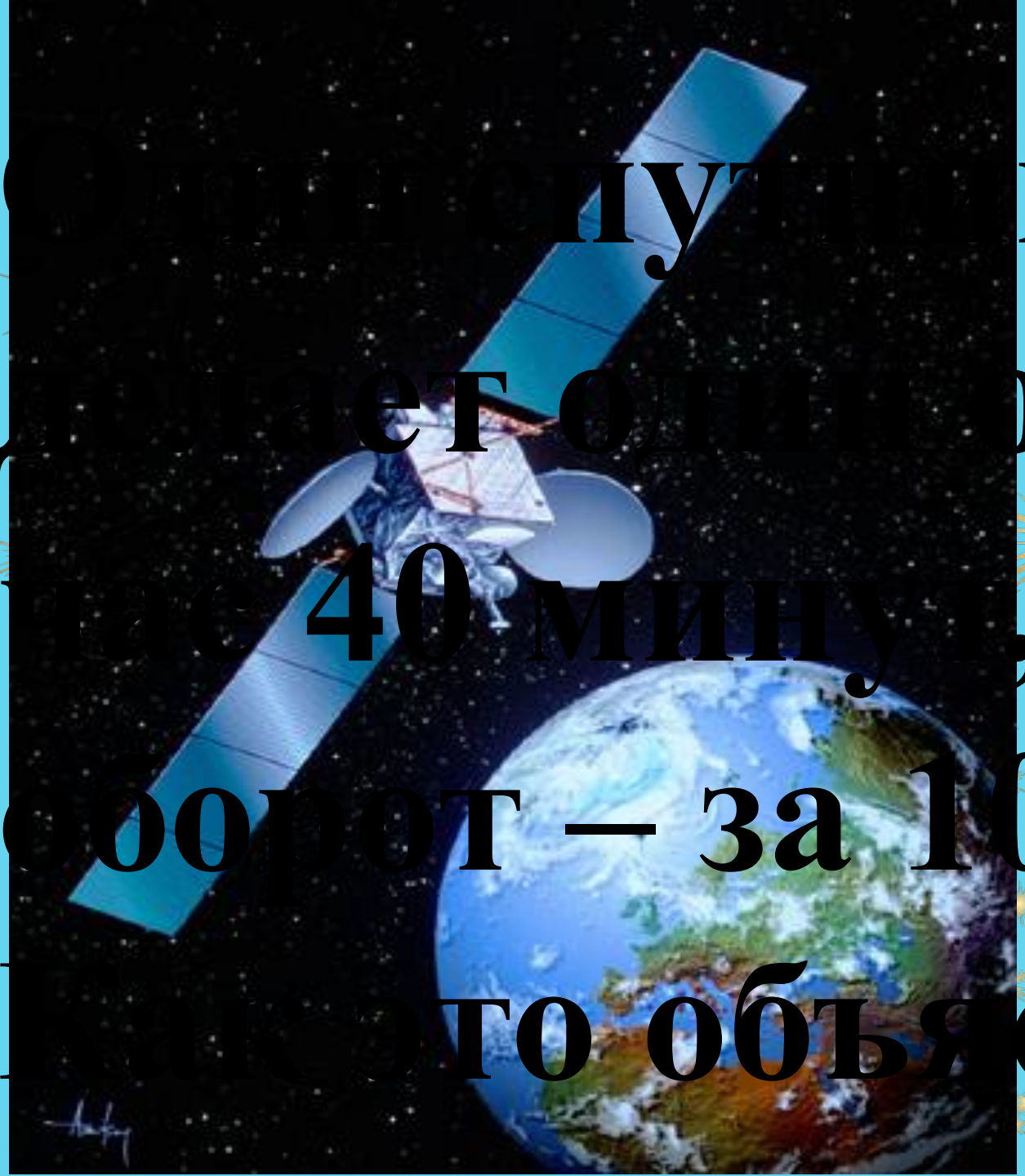

Спутник Земли делает один оборот за 1 40 минут, а другой оборот – за 100 минут. Что объяснить?

Шла старушка в Москву, а навстречу ей три старика. Сколько человек шло в Москву?

Один человек

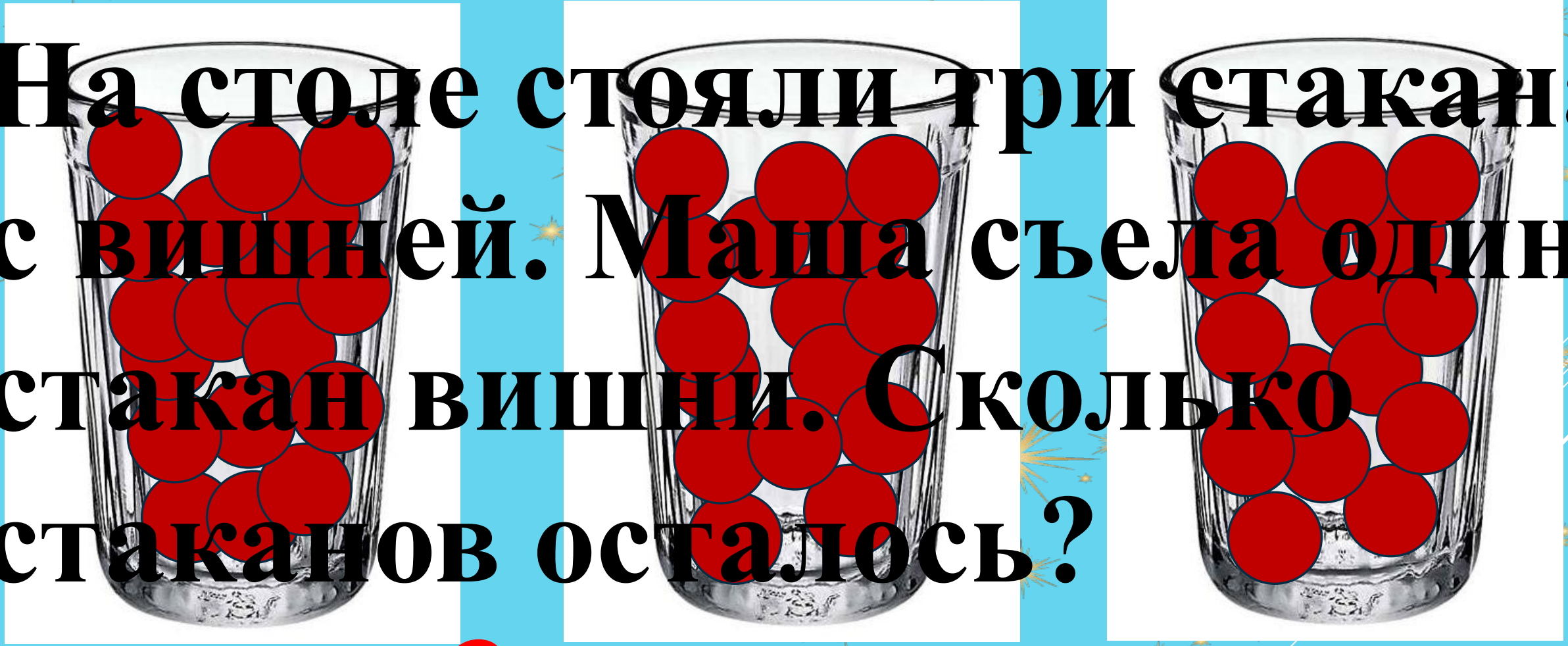

На столе стояли три стакана с вишней. Маша съела один стакан вишни. Сколько стаканов осталось?

3 стакана

По улице идут два сына и два отца. Всего три человека. Может ли так быть?

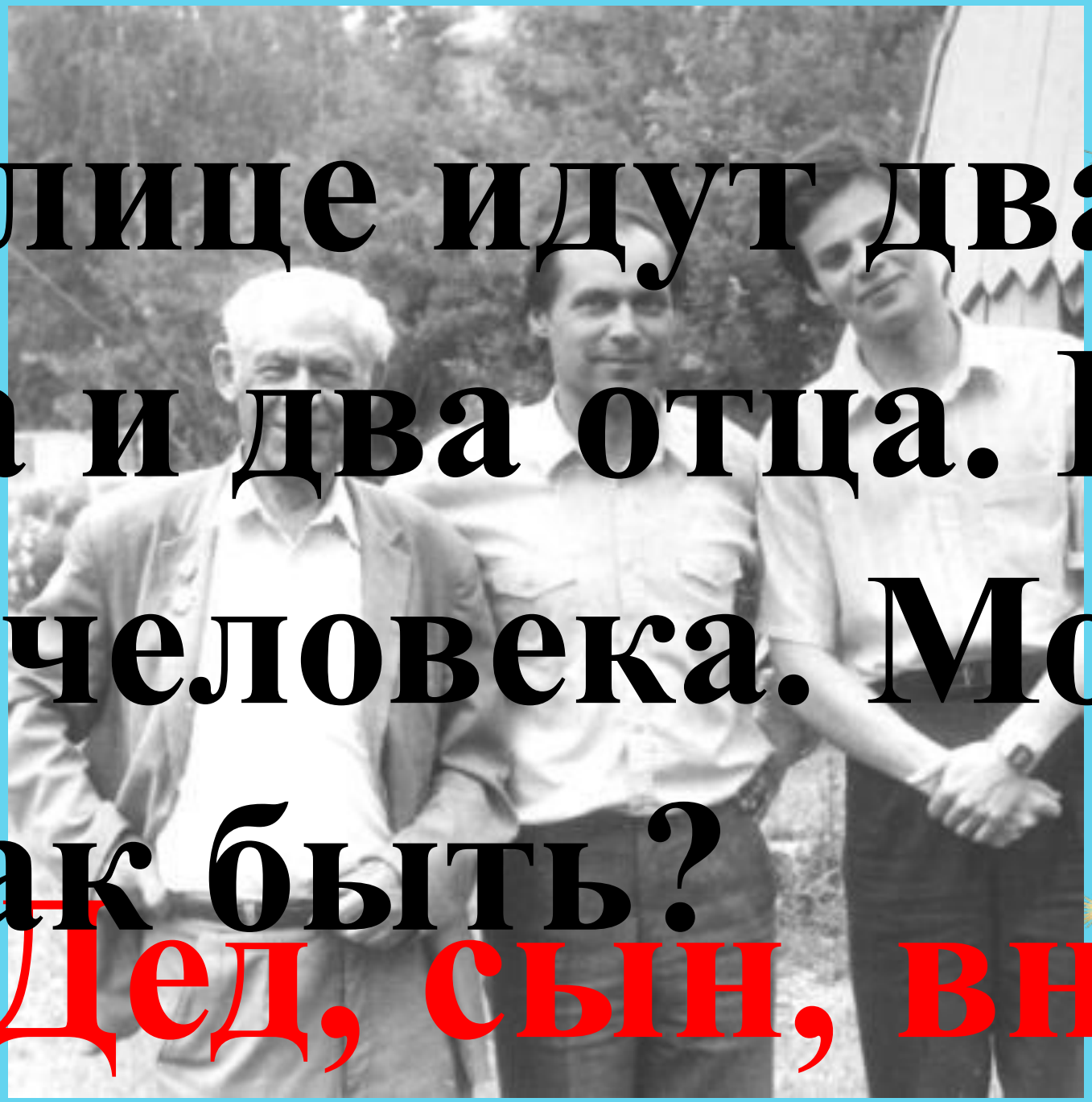

Дед, сын, внук

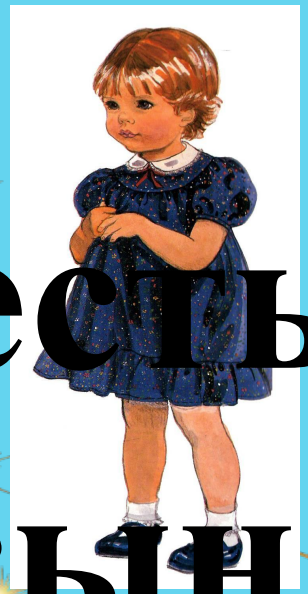

У отца шесть сыновей. Каждый сын имеет одну сестру. Сколько всего детей у этого отца?

7 детей

Петух, стоя на одной ноге, весит 3 кг. Сколько он будет весить, стоя на двух ногах?

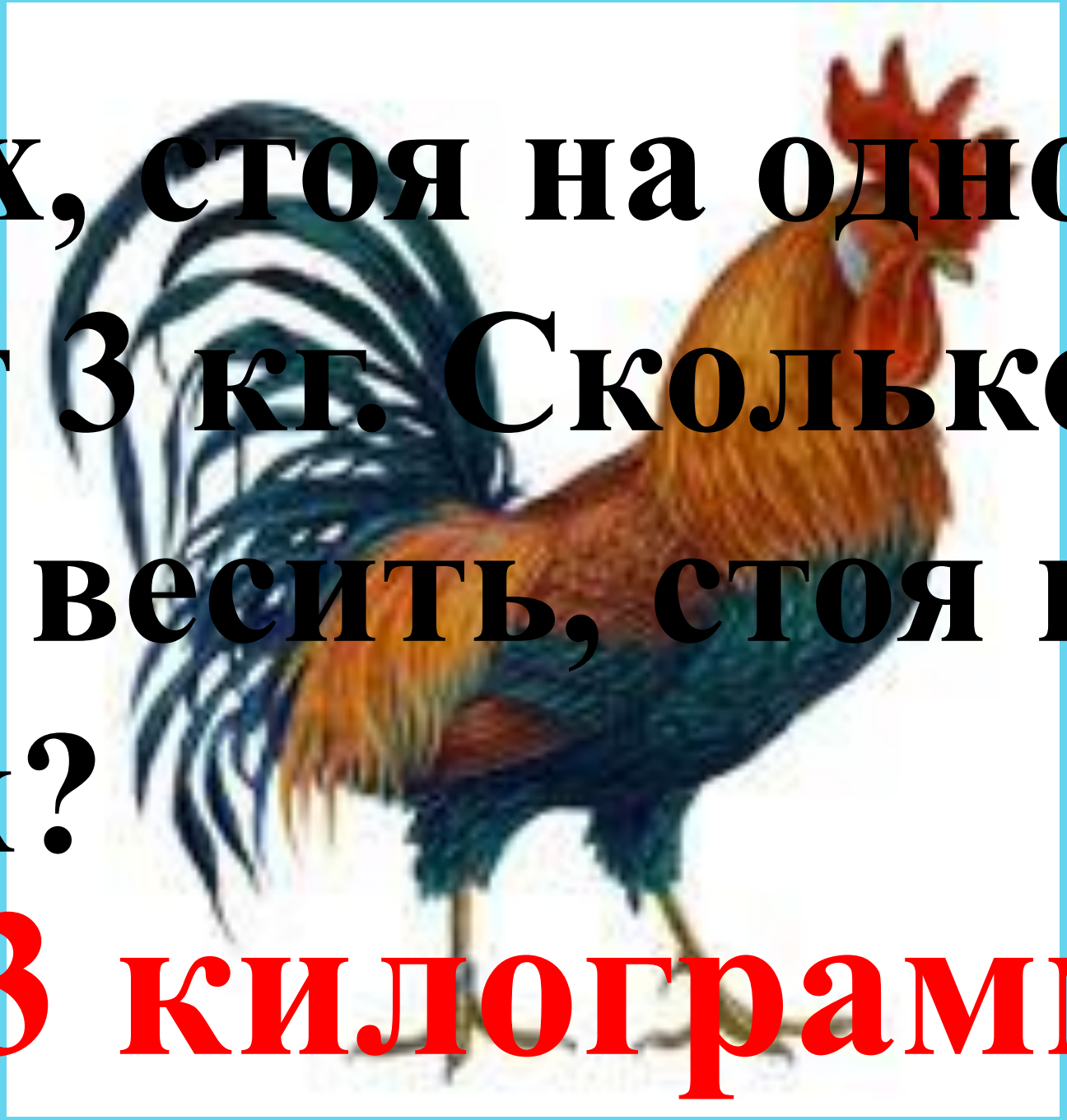

3 килограмма

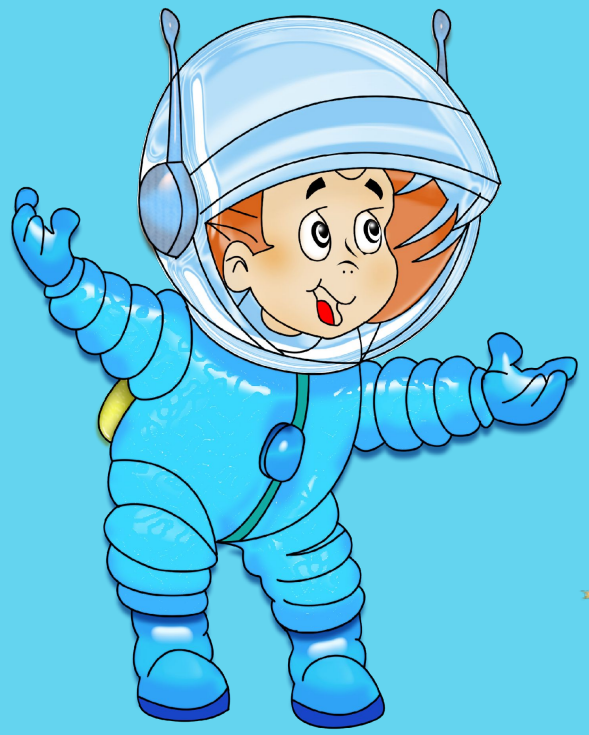

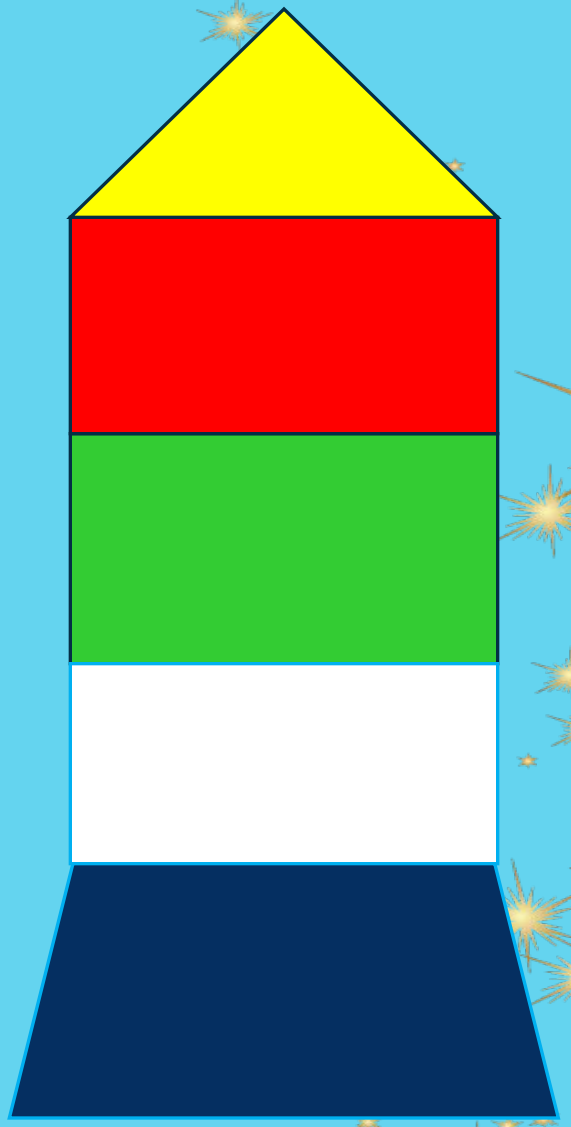

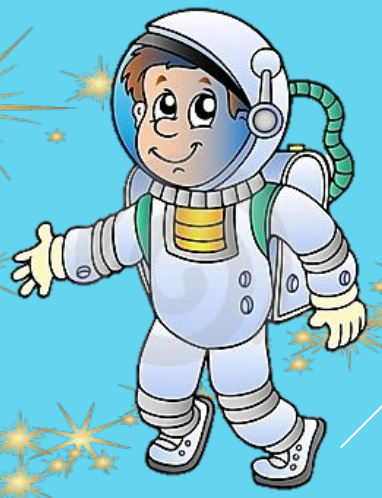

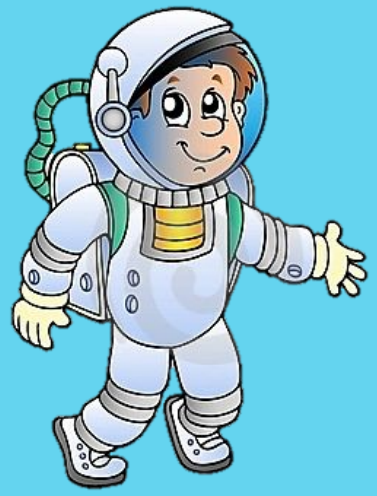

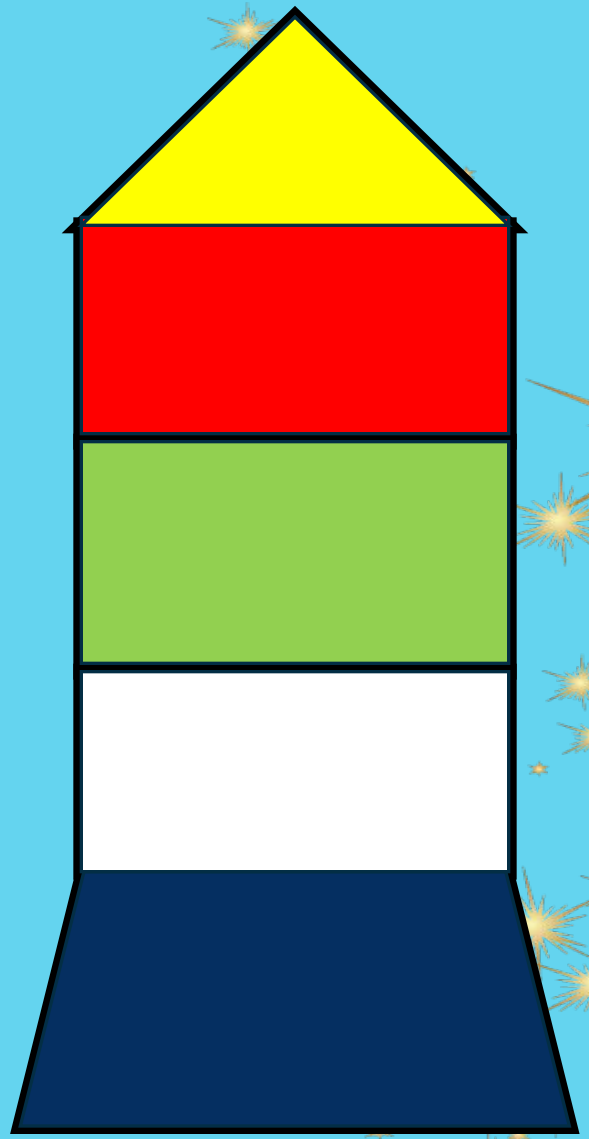

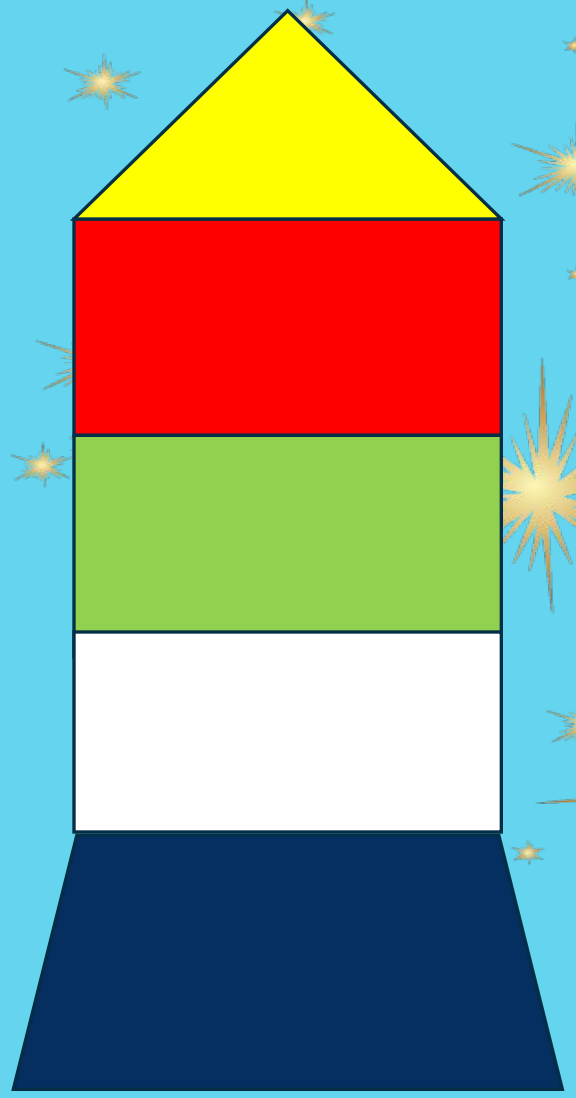

1 балл

2 балла

3 балла

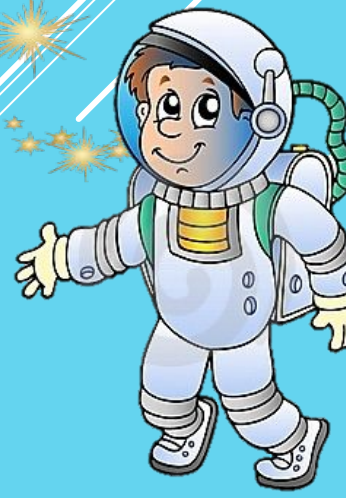

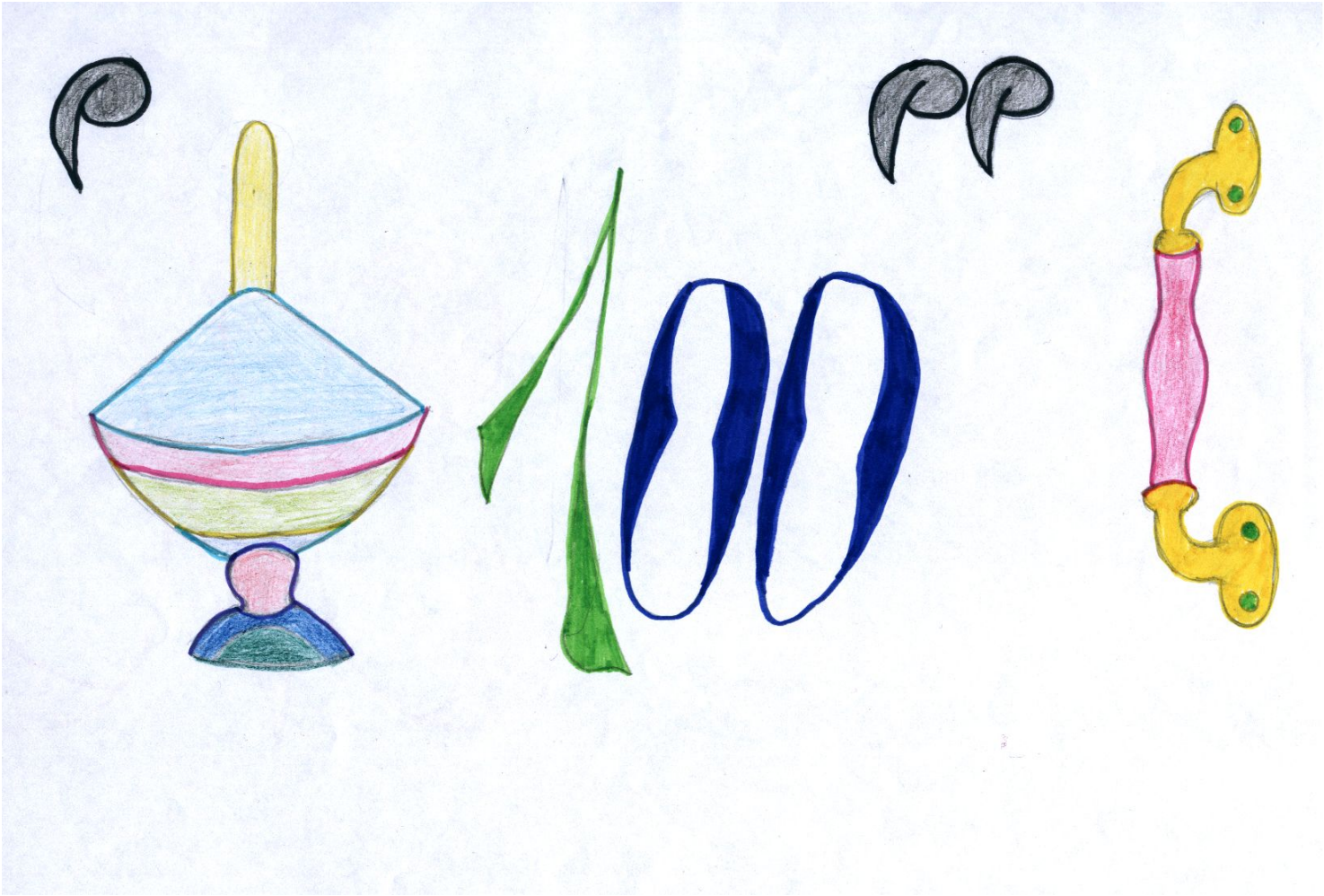

ласточка

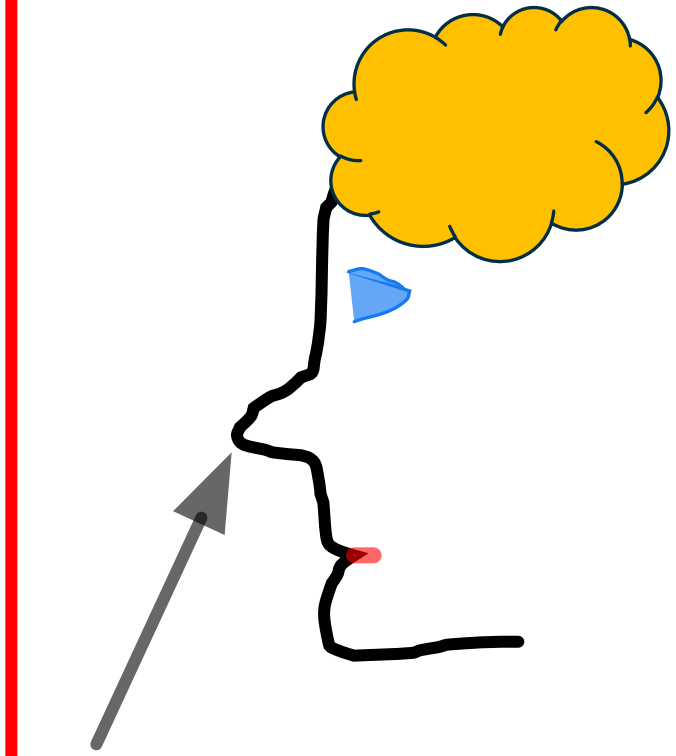

=у

нус

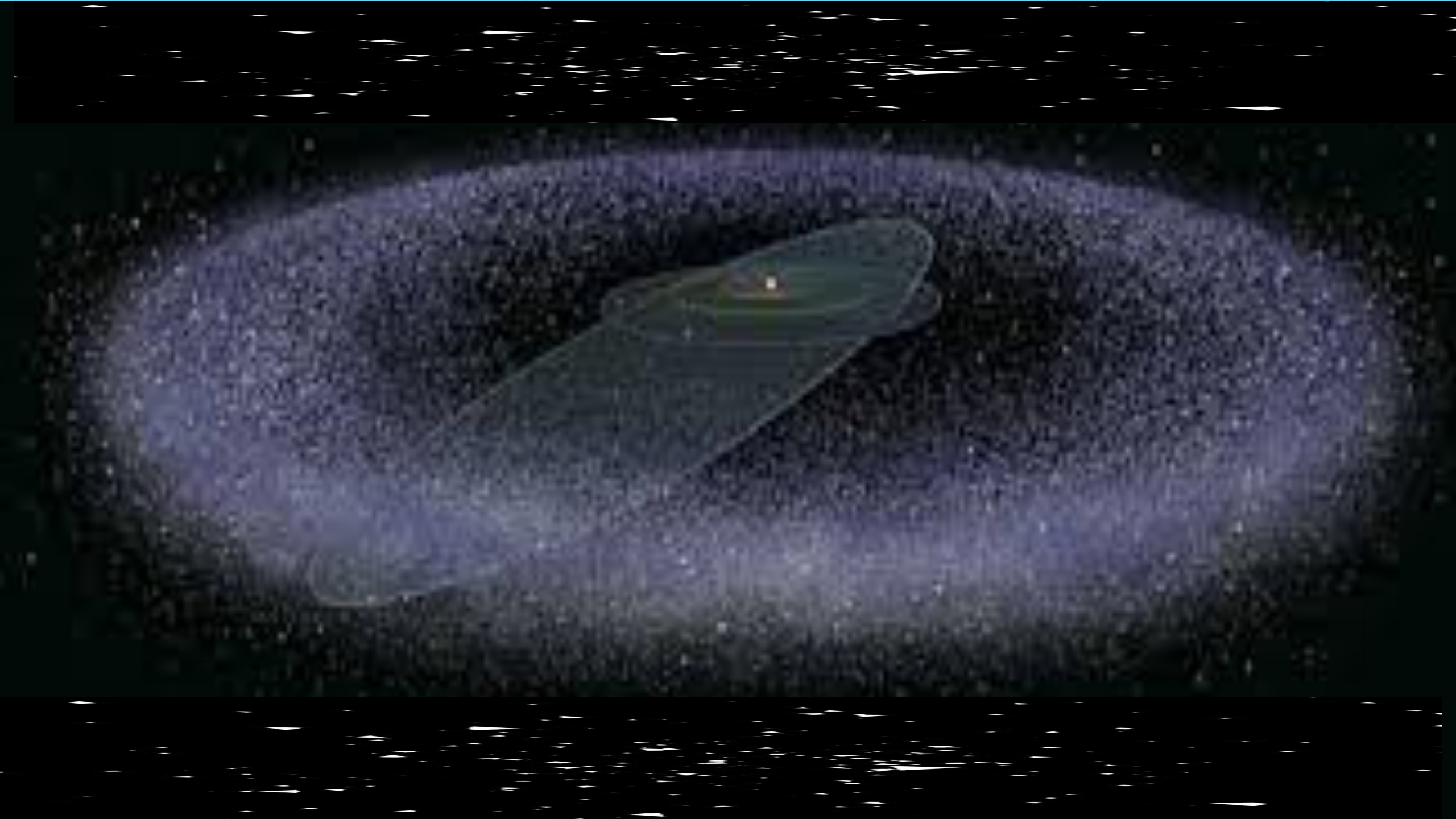

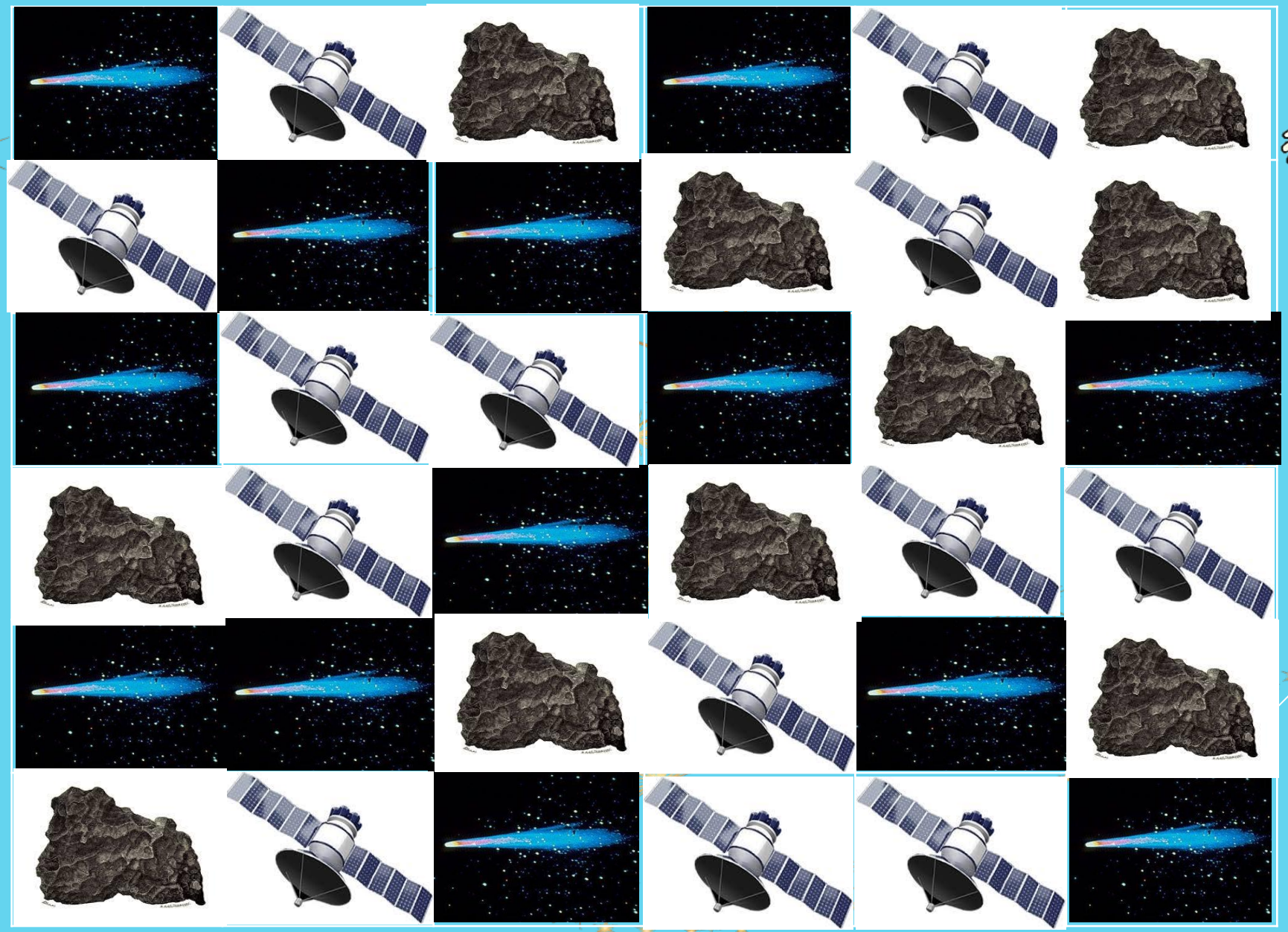

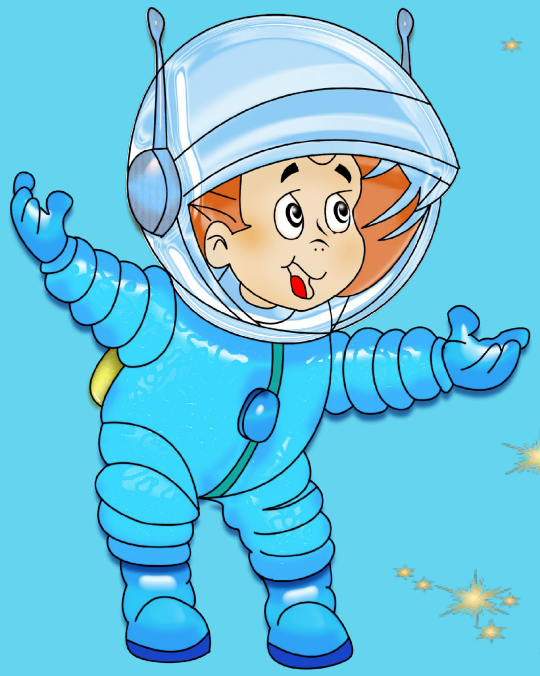

	2	3	4	8	9
1	О	Г	А	С	Х
5	Е	Ь	Н	У	Д
6	Ш	В	Ы	Я	Щ
7	К	Й	Р	П	Т

Хороша вещь пока новая, а друг – когда старый

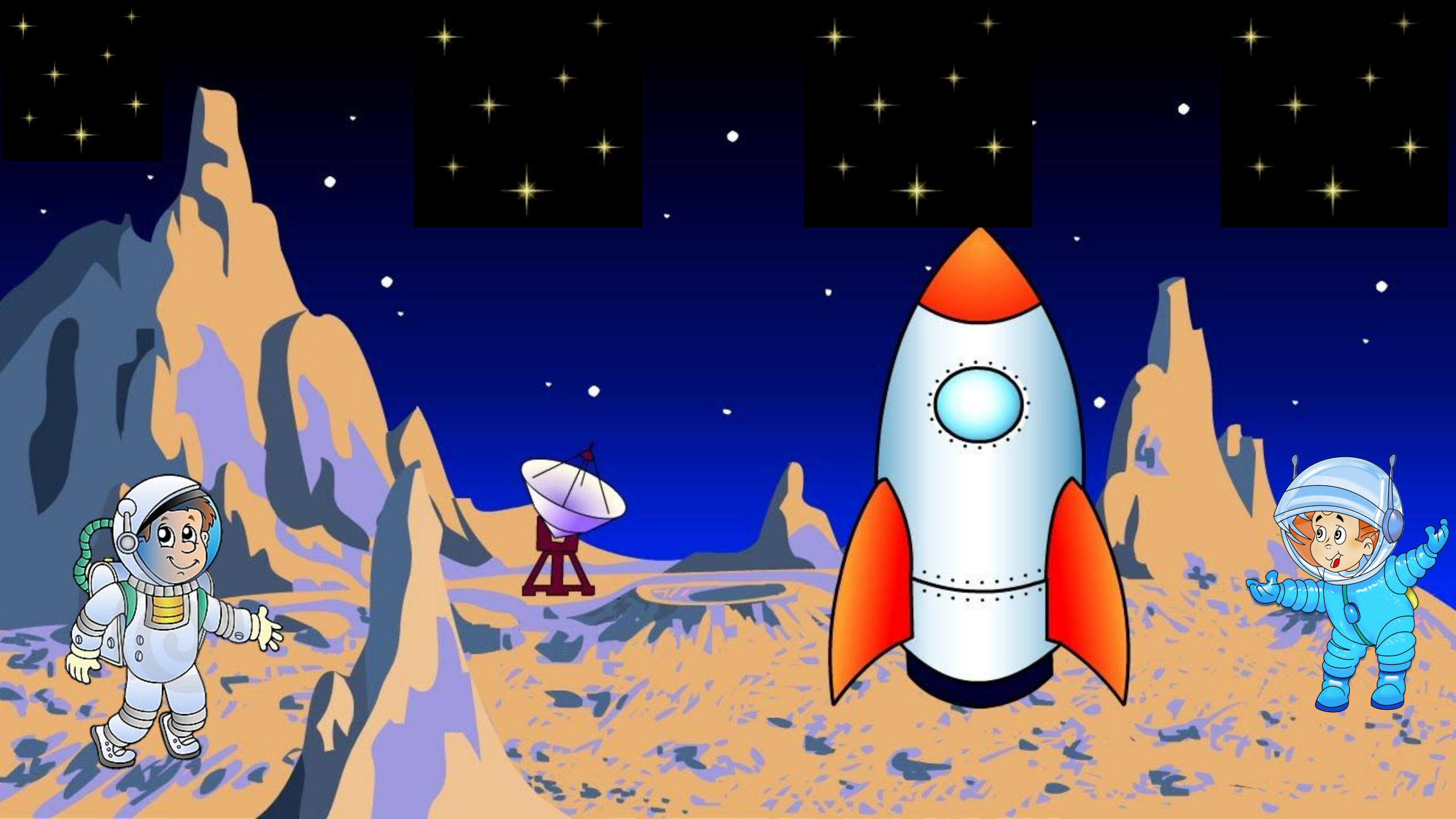

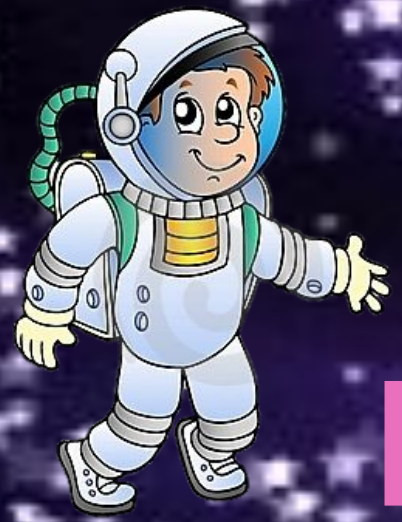

Поздравляем победителей!

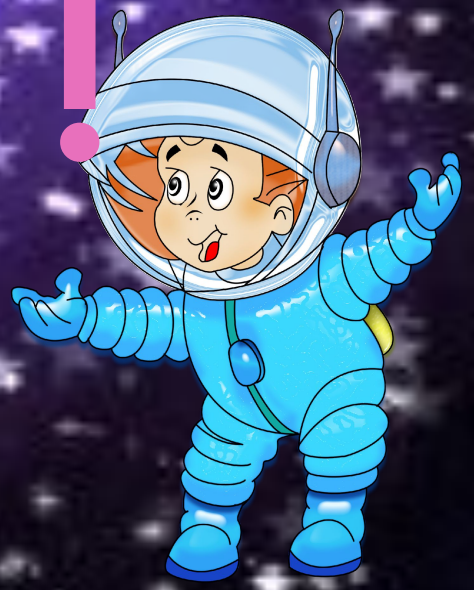