Государственное специальное (коррекционное) образовательное учреждение для обучающихся воспитанников с ограниченными возможностями здоровья – специальная (коррекционная) общеобразовательная школа – интернат 8 вида г. Кашина Тверской области.

Решение примеров и задач.

Математический урок-сказка.3 класс.

Учитель начальных классов Лебедева Л. В.

14 декабря.
Классная работа.

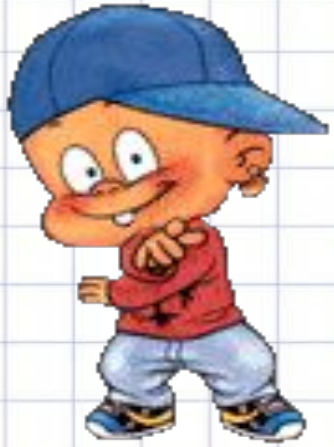

ДЕВИЗ:

Каждый день –
всегда, везде,
На занятиях, в игре,
Смело, чётко
говорим
И тихонечко сидим.

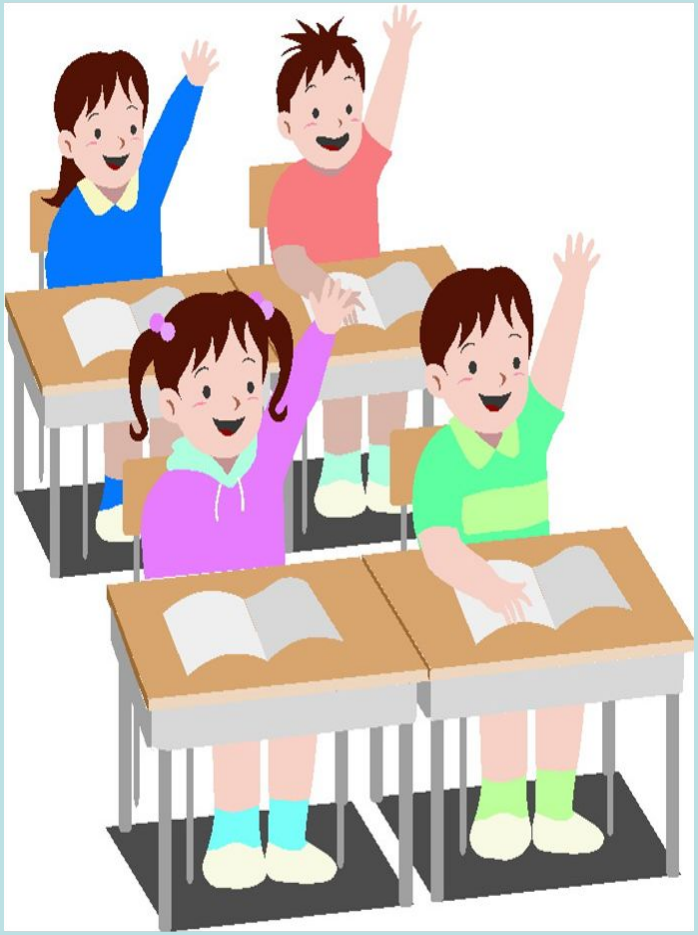

Витя

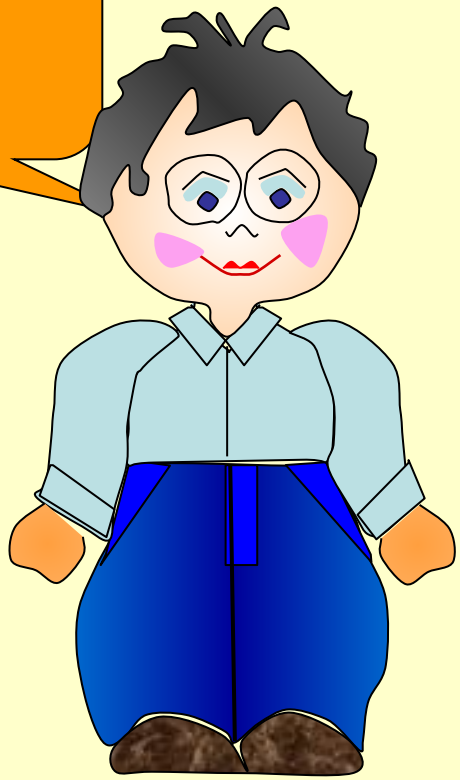

Маша

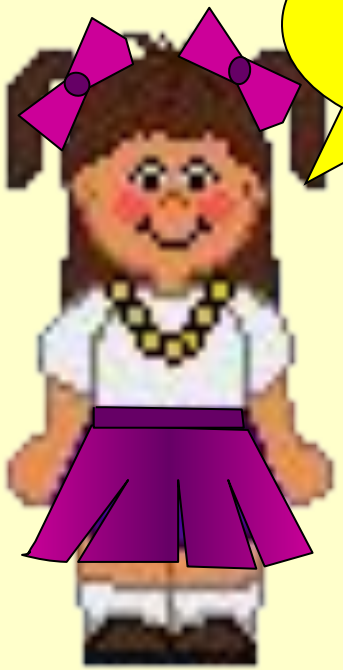

http://webmama.dp.ua/pesni/frame.html

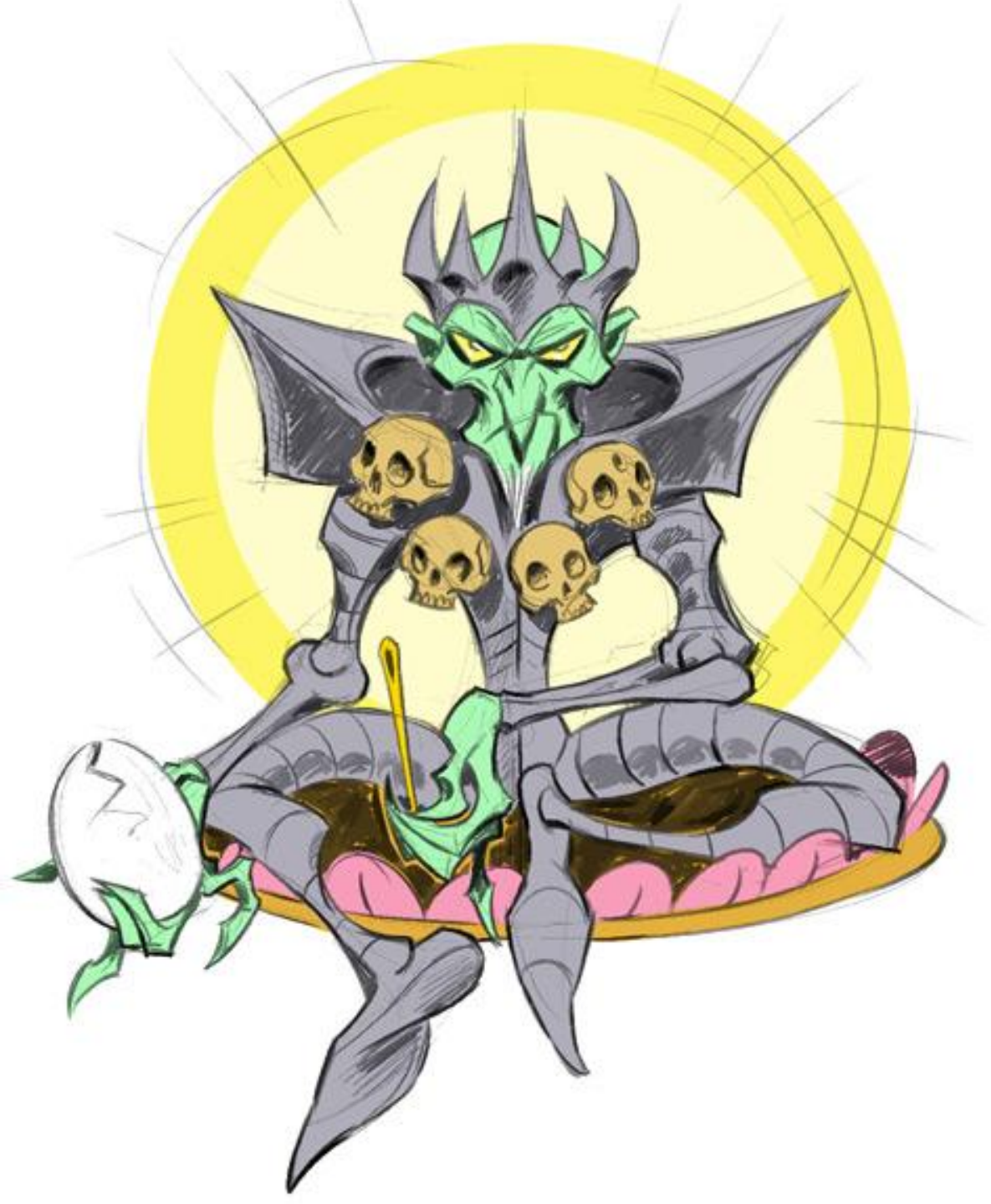

Чтобы быстро считать,
Задачи без труда решать,
Нам надо себя
тренировать.
В математике любая
работа
Не обходится без
Устного счёта.

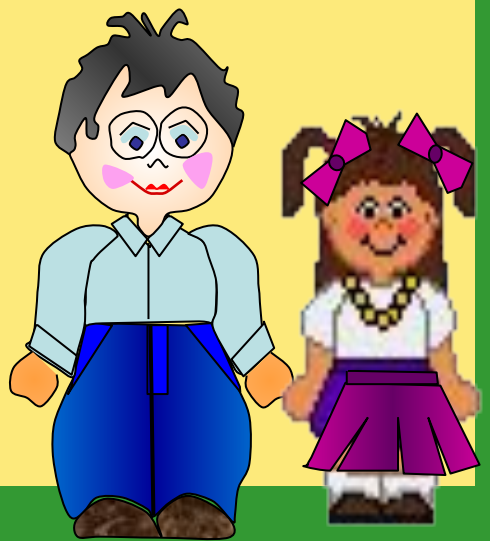

27

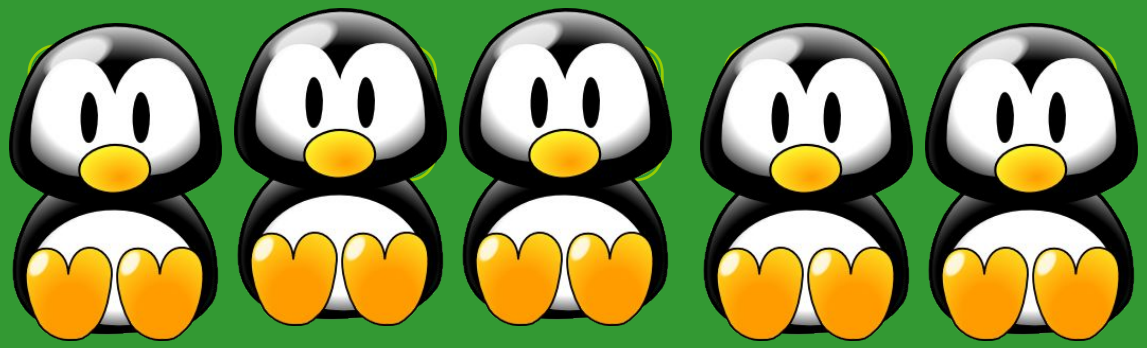

33

10

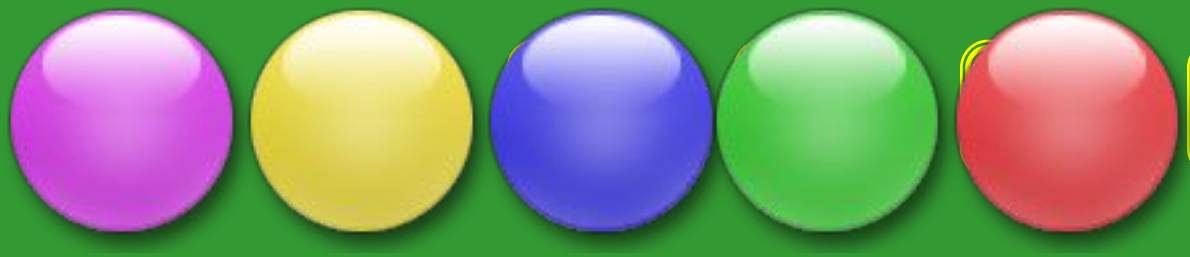

70

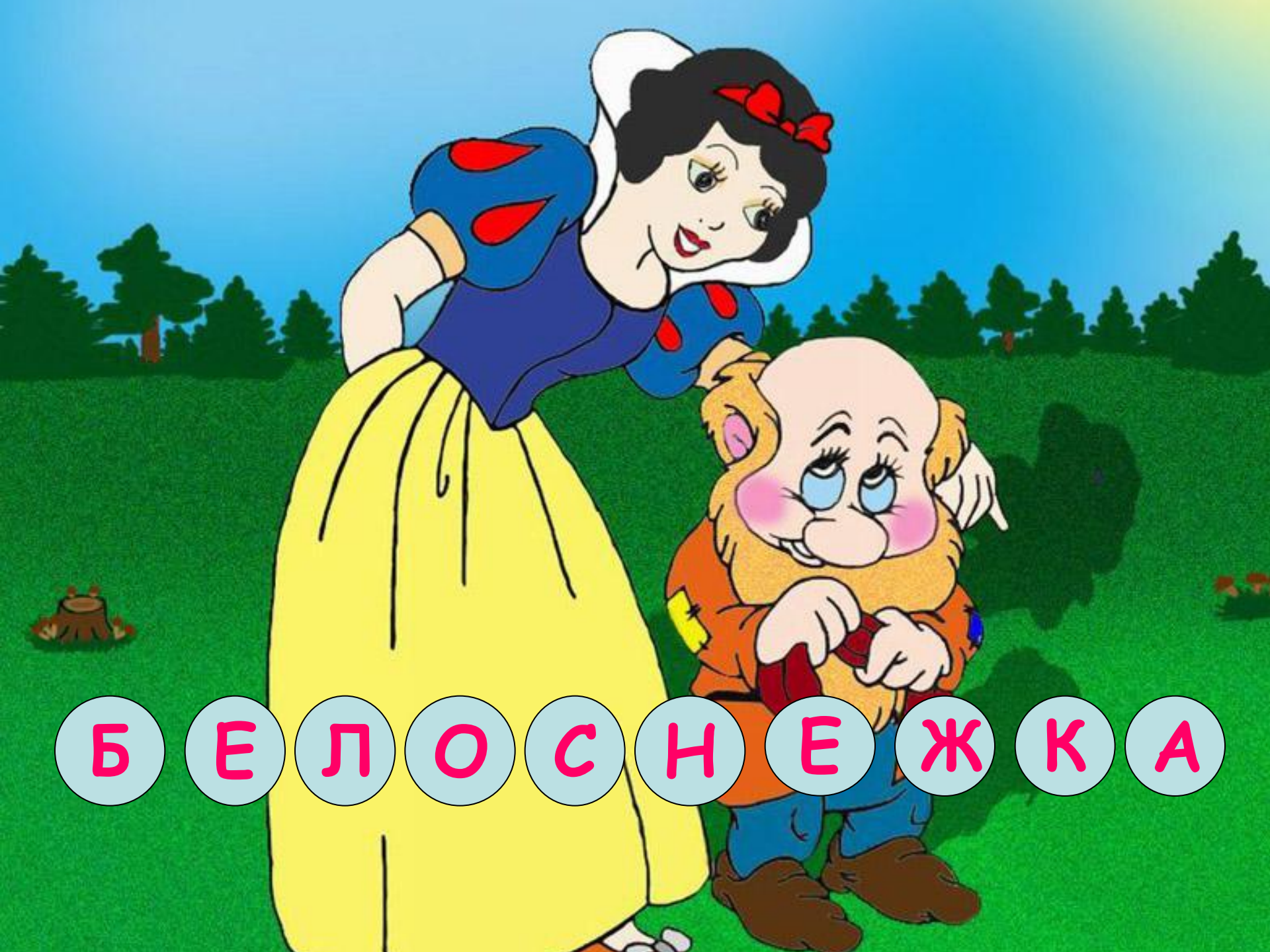
Б Е Л О С Н Е Ж К А

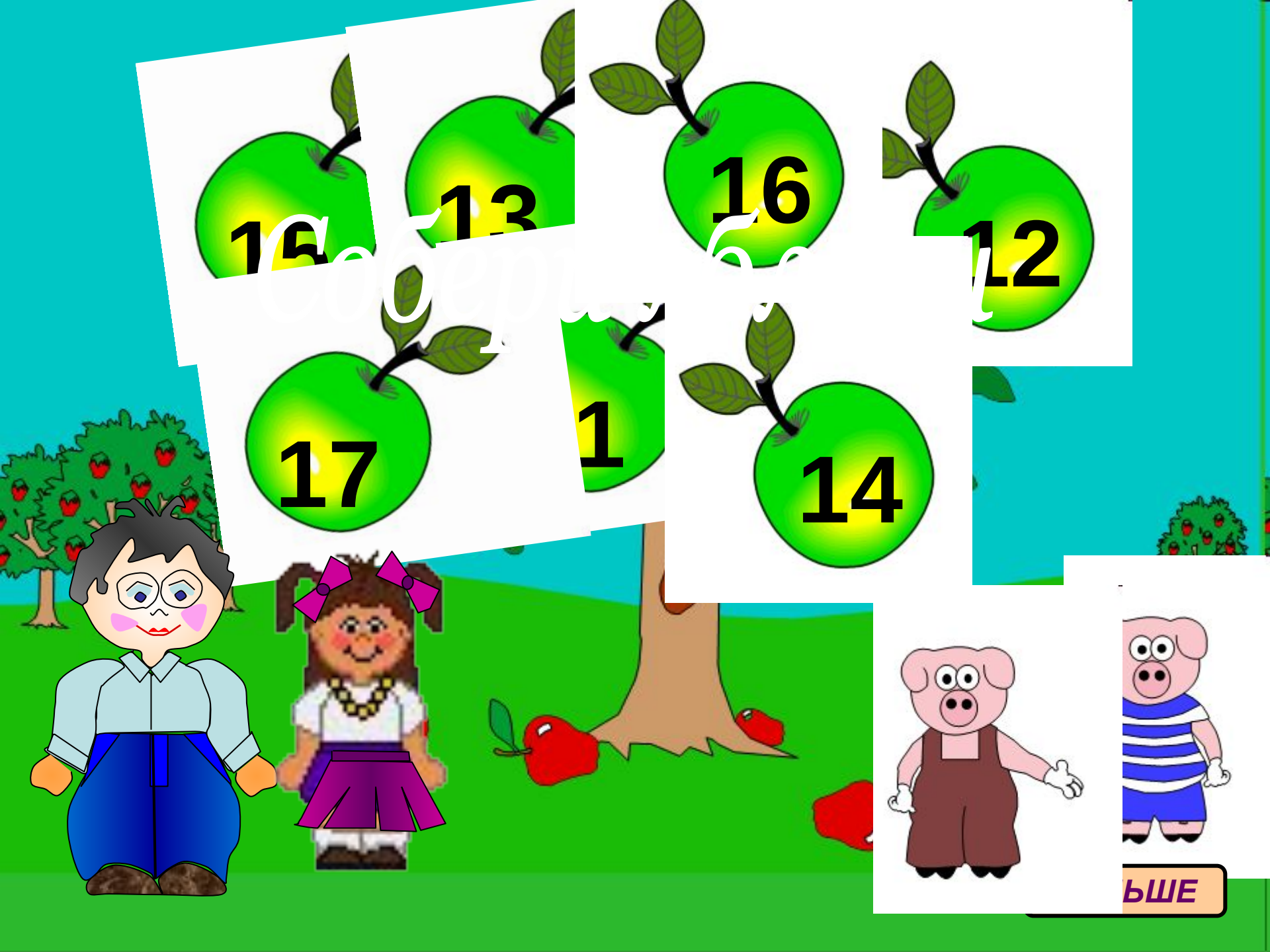
16
13
16
12
17
1
14
ЬШЕ

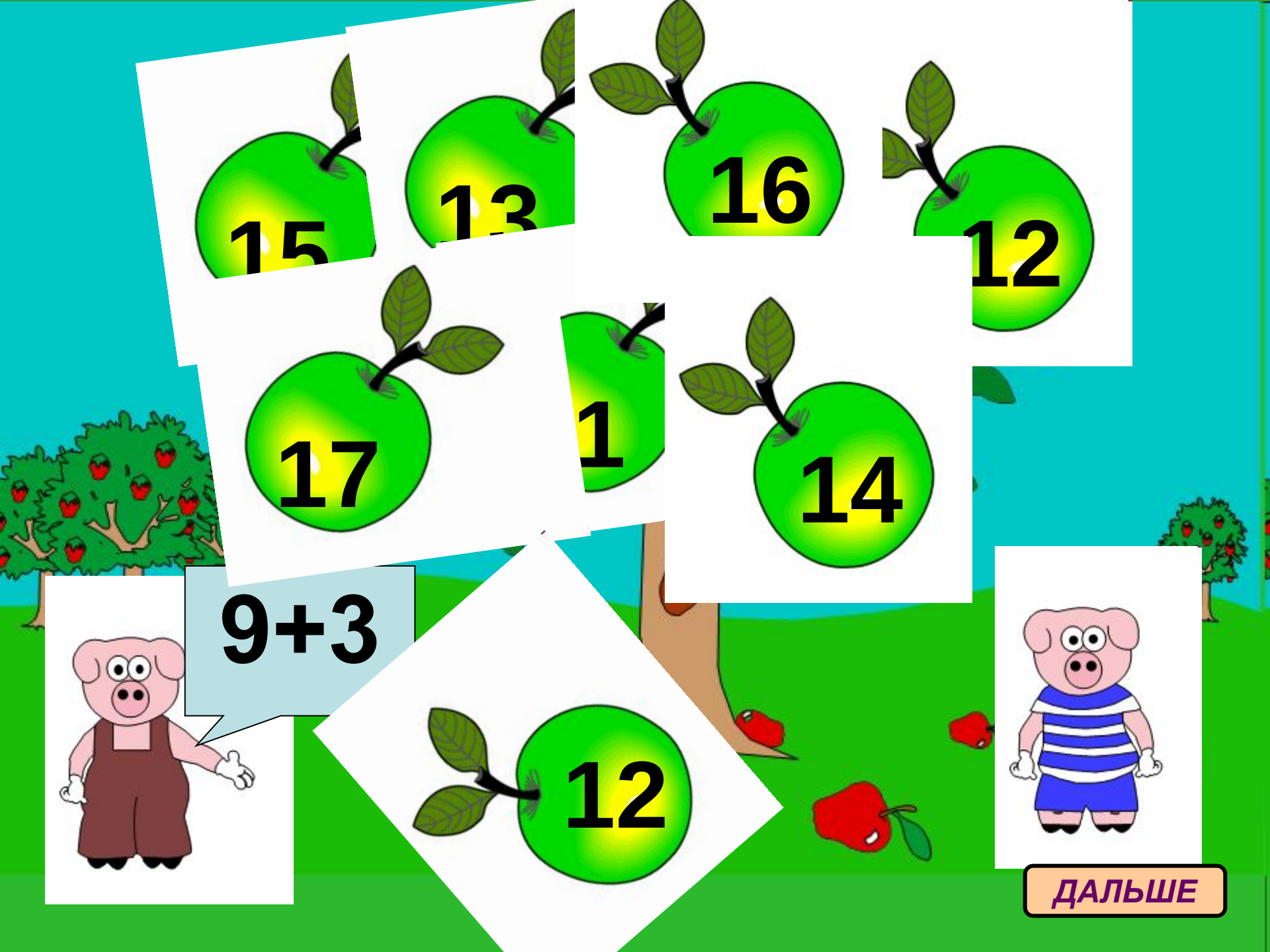
15
13
16
12
17
1
14
9+3
12
ДАЛЬШЕ

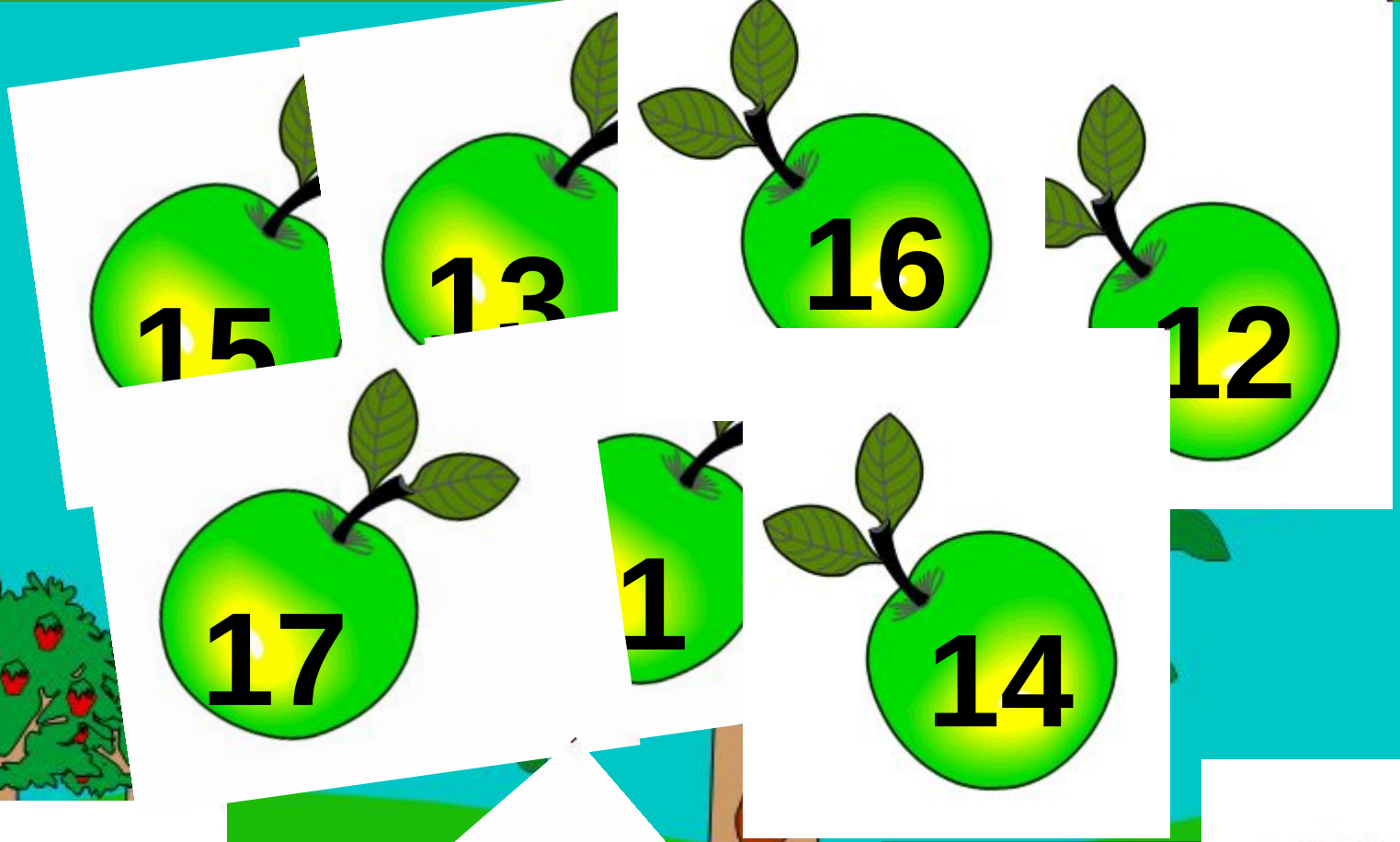

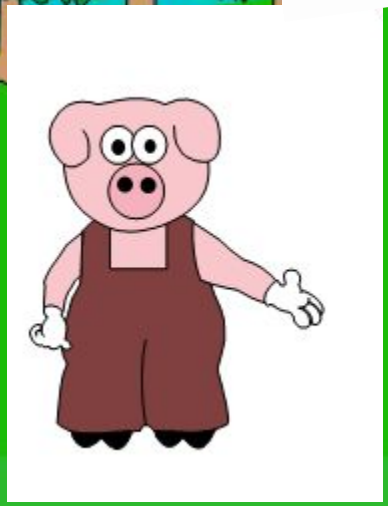

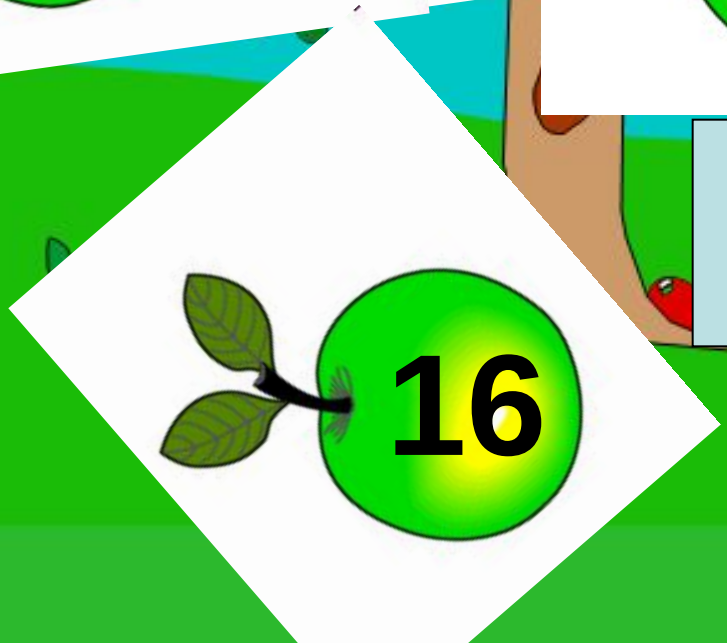

8+8

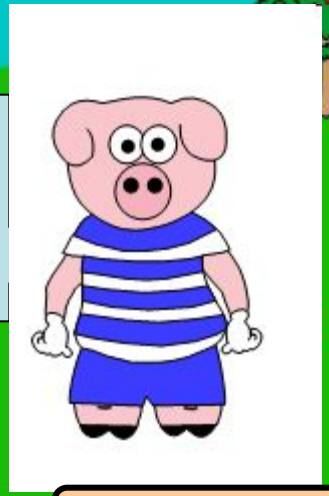

ДАЛЬШЕ

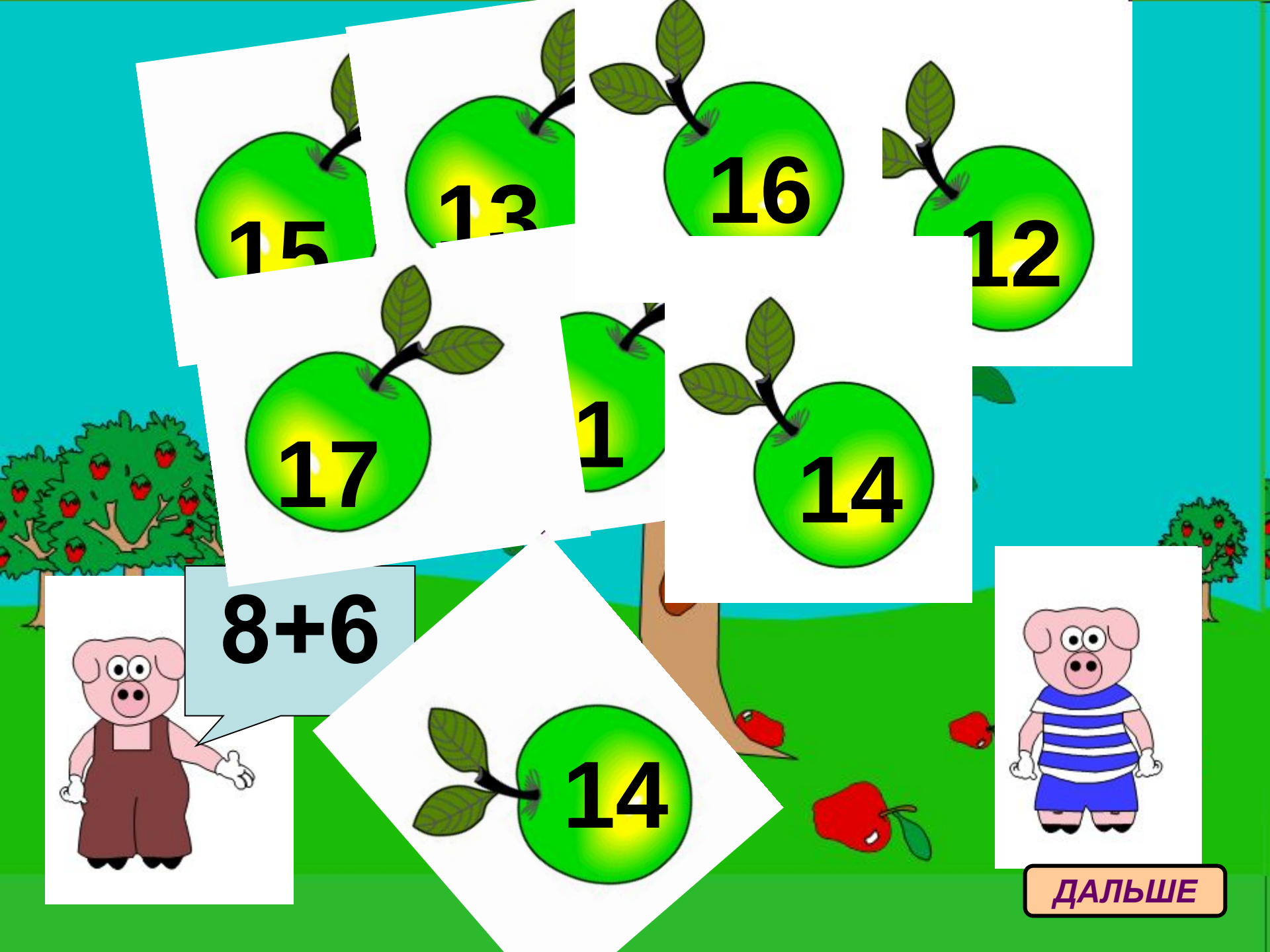
15
13
16
12
17
1
14
8+6
14
ДАЛЬШЕ

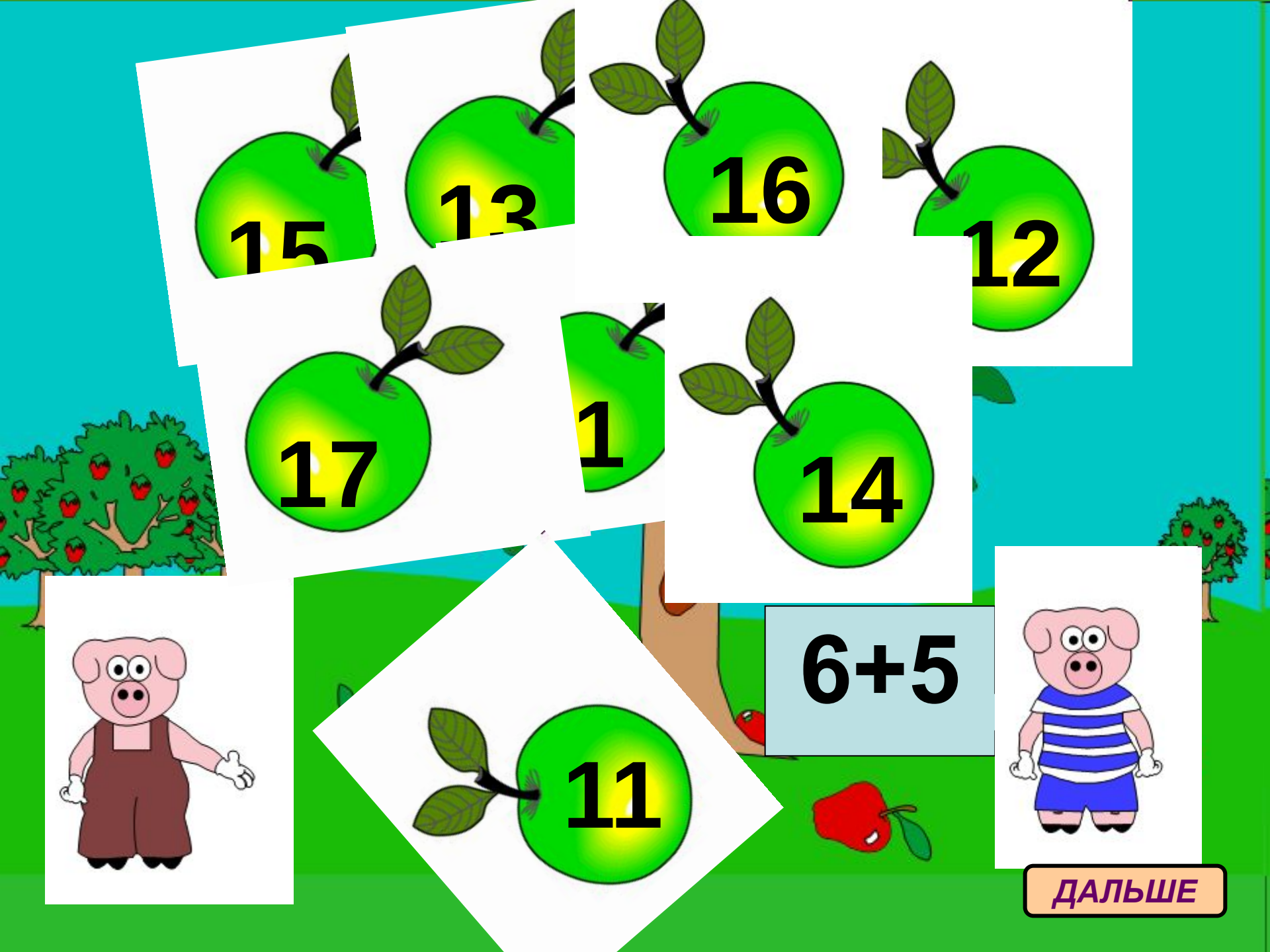
15
13
16
12
17
1
14
11
6+5
ДАЛЬШЕ

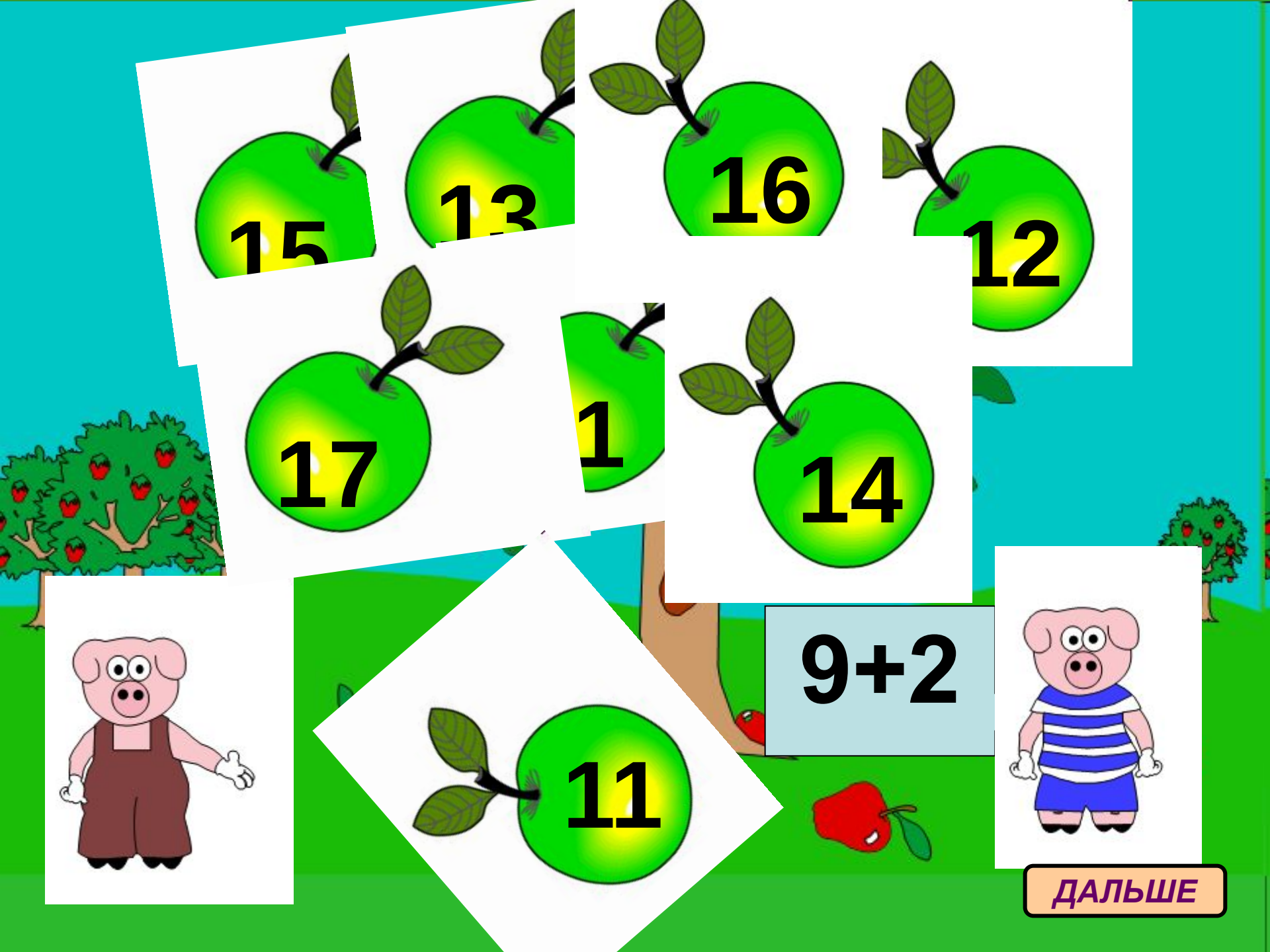
15
13
16
12
17
1
14
11
9+2
ДАЛЬШЕ

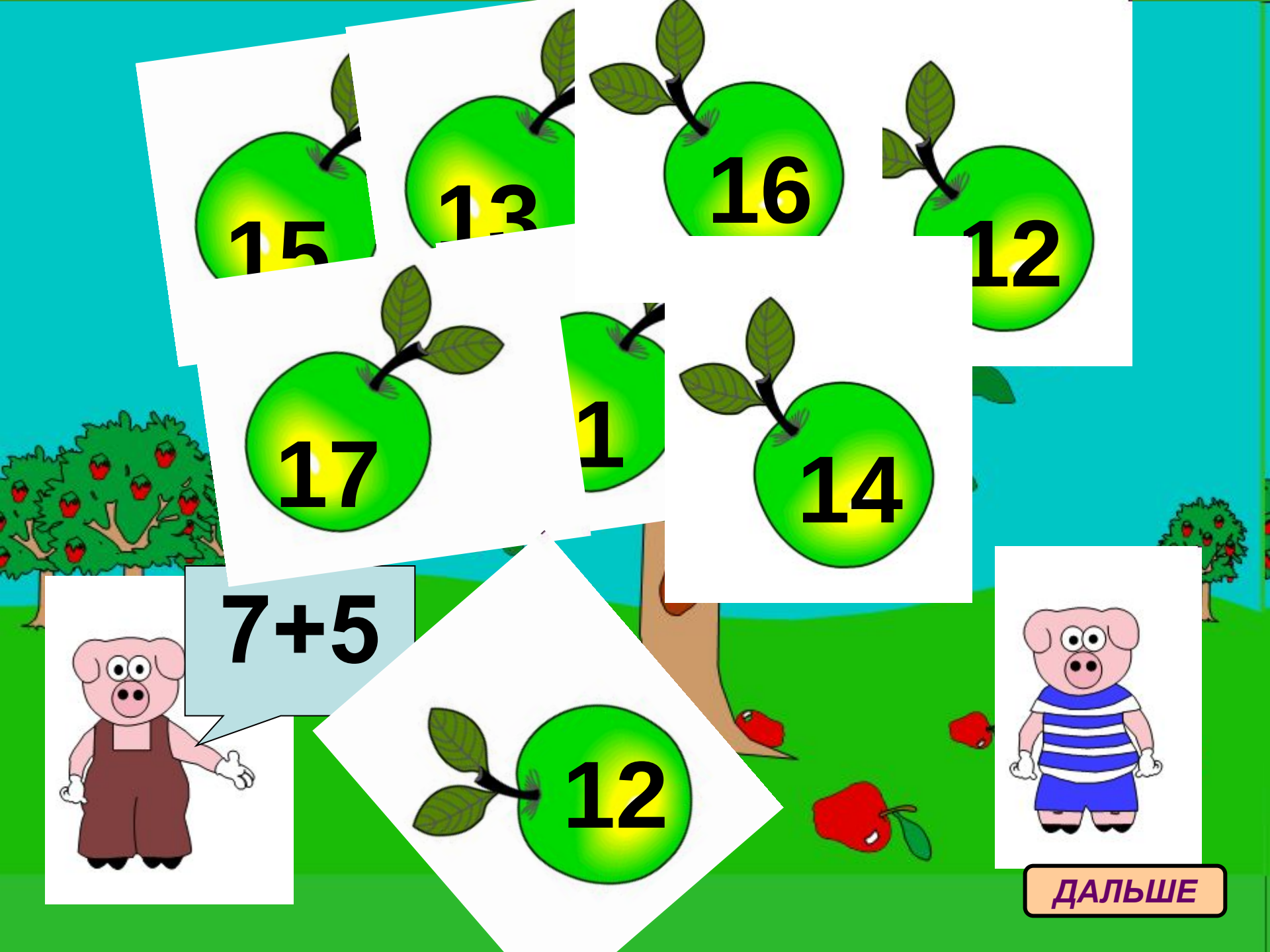
15
13
16
12
17
1
14
7+5
12
ДАЛЬШЕ

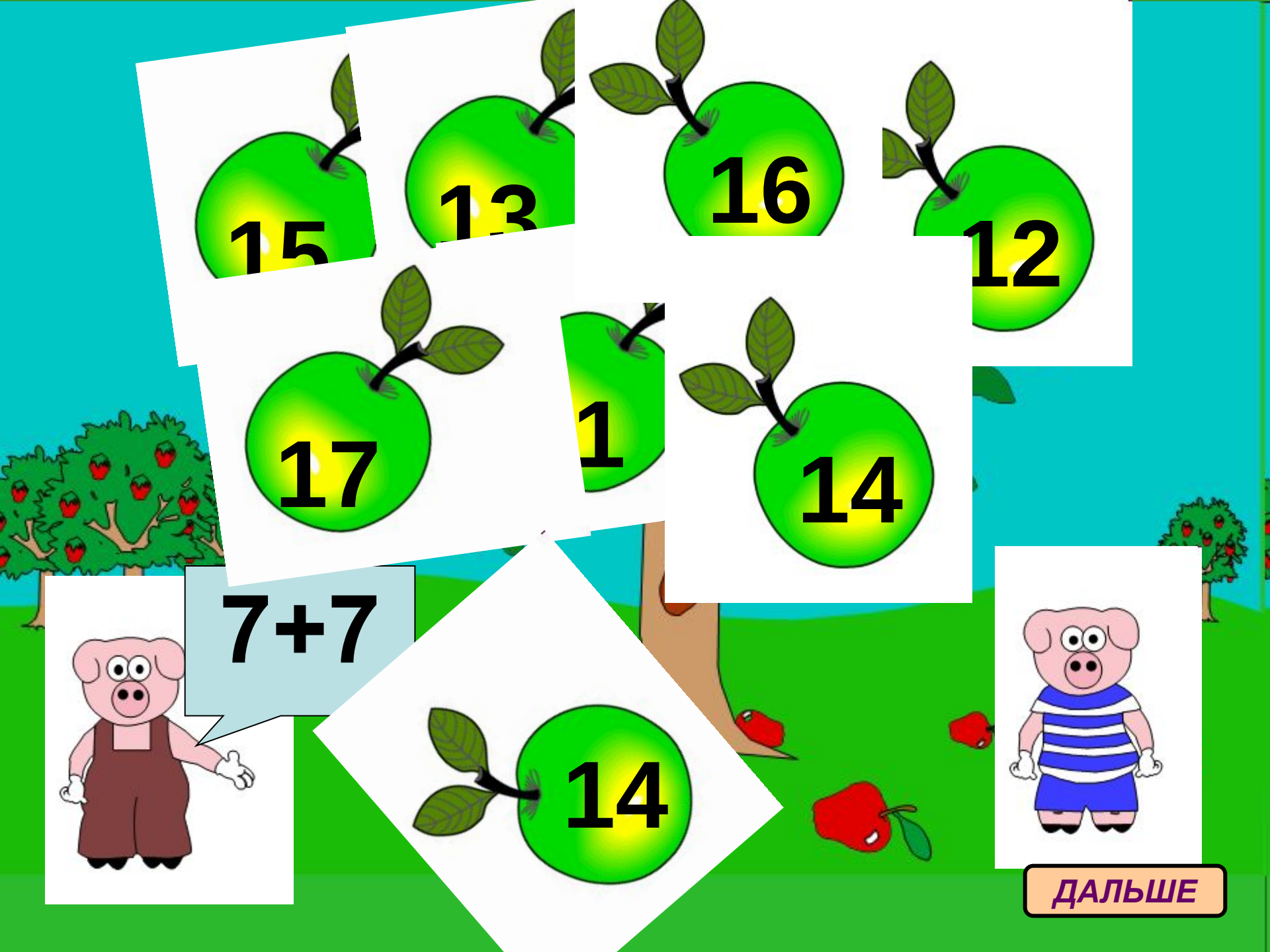
15
13
16
12
17
1
14
7+7
14
ДАЛЬШЕ

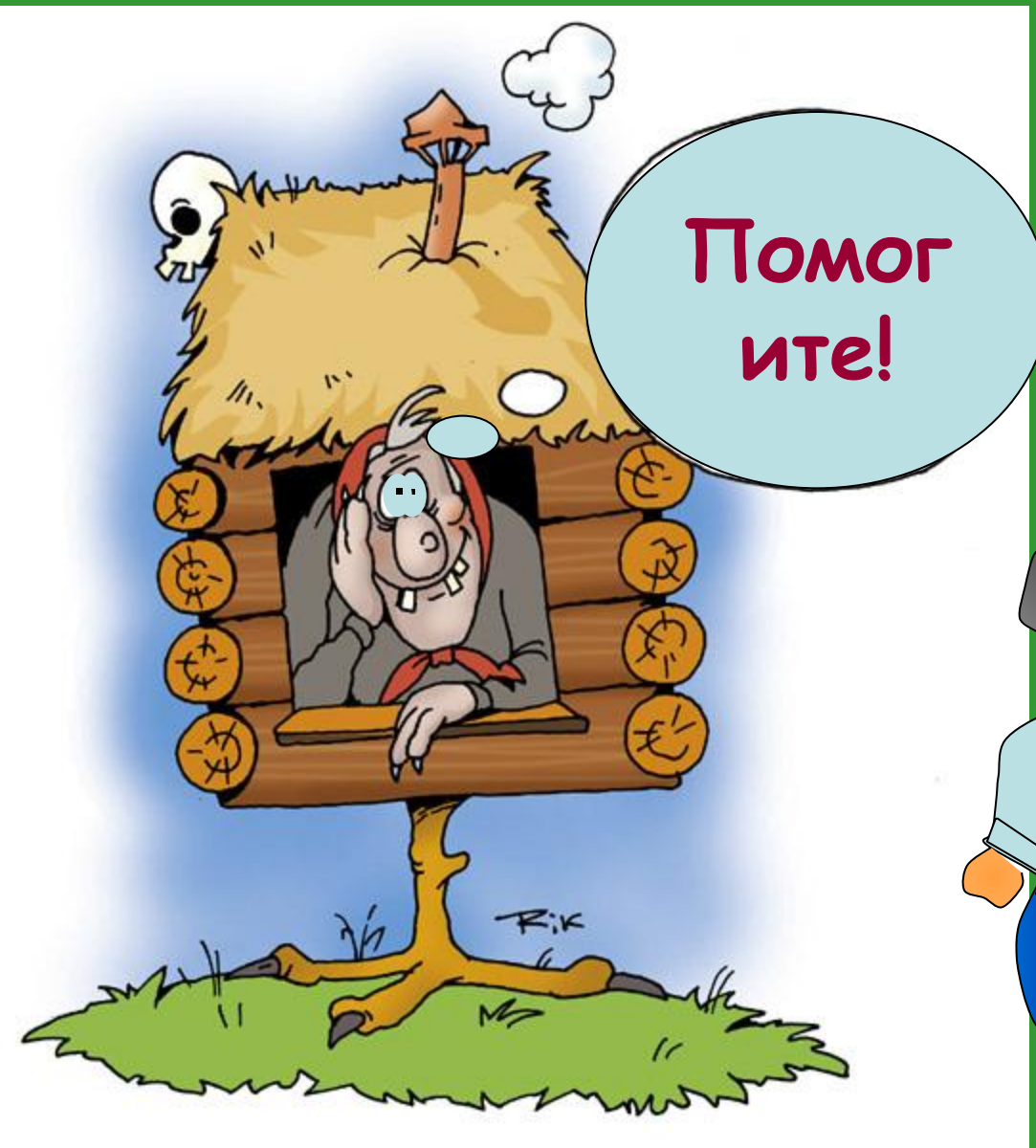
Помог
ите!

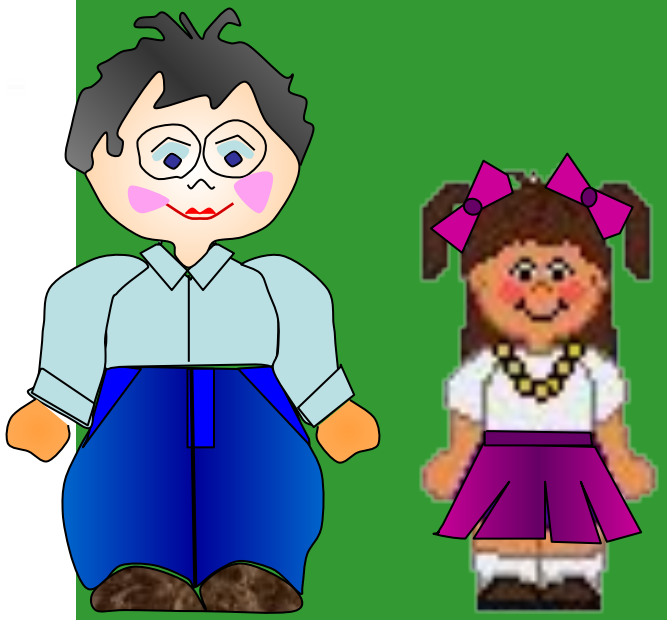

Задача

Пятнадцать ворон на крышу сели,
Две ещё к ним прилетели,
Отвечайте быстро, смело:
Сколько всех их прилетело?

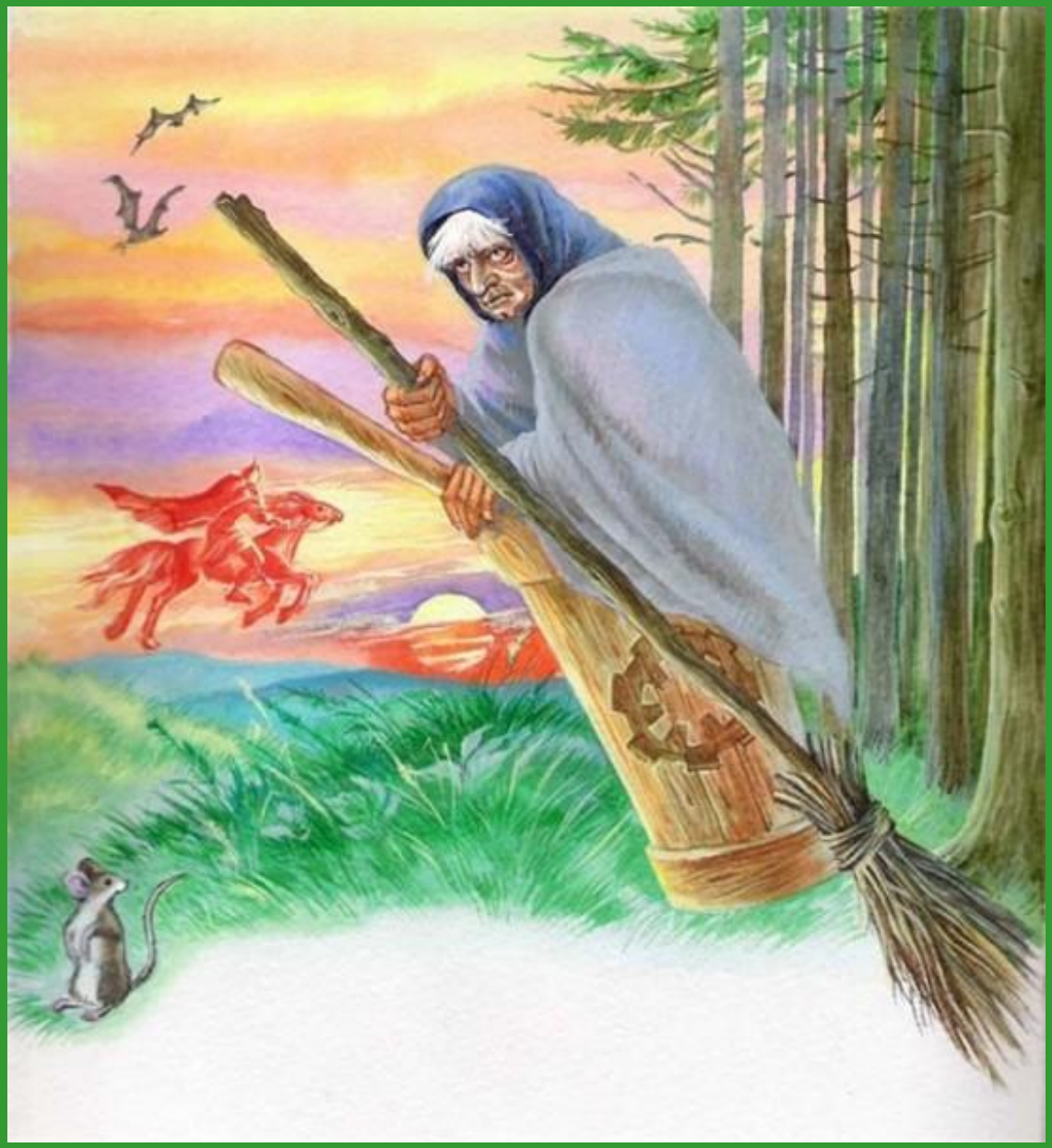

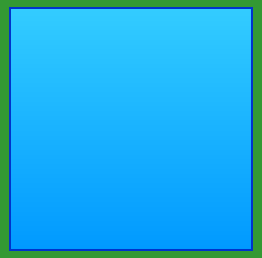

1

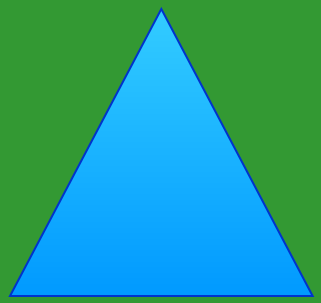

2

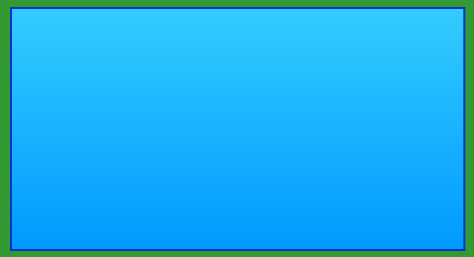

3

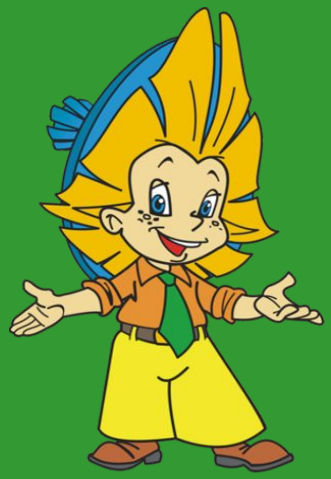

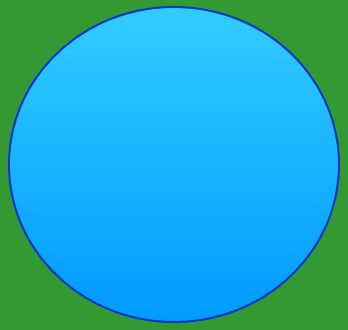

4

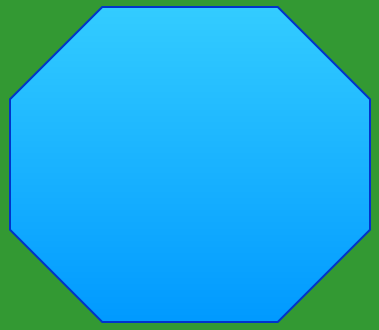

5

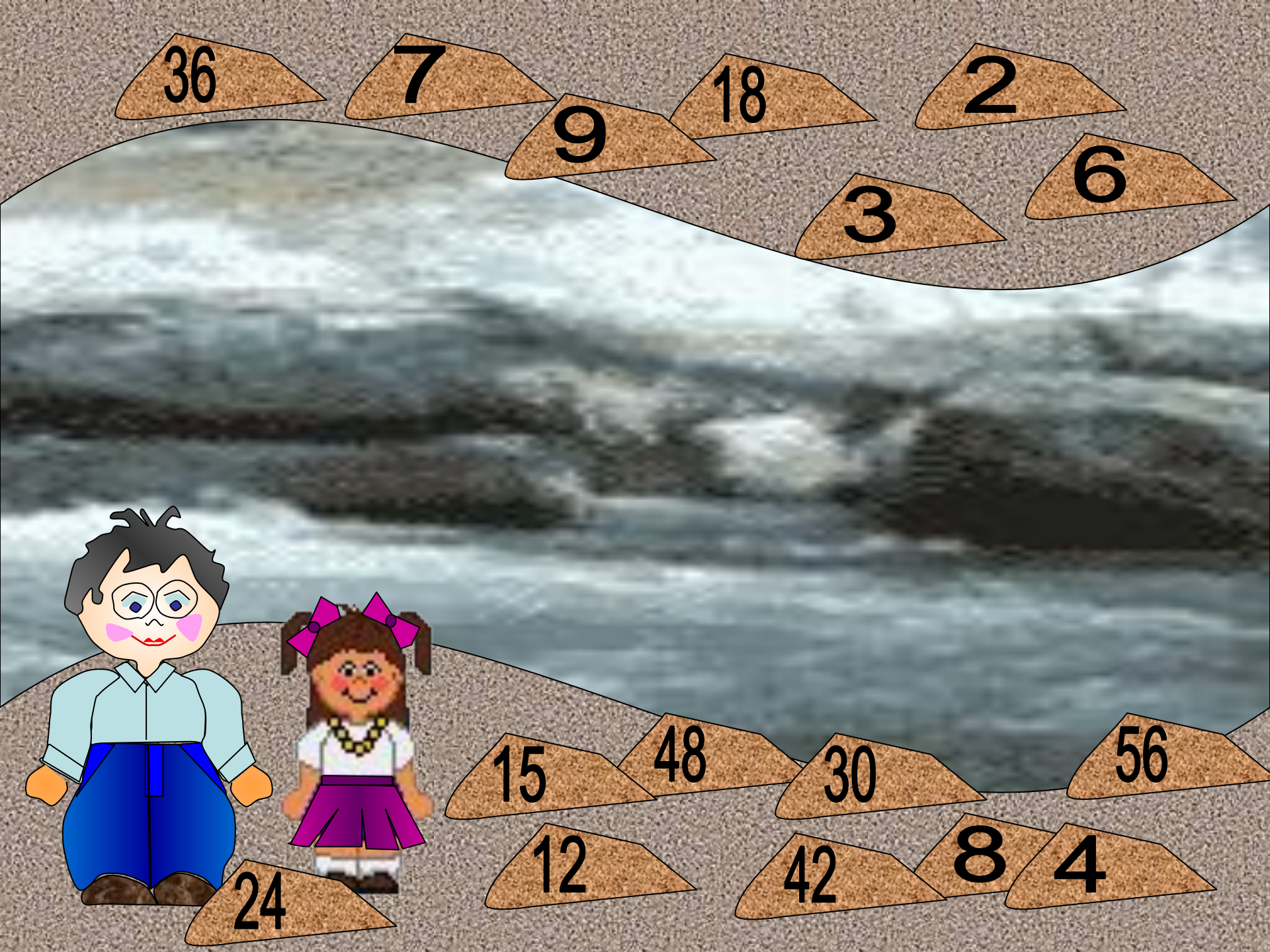
36
7
9
18
2
6
3
15
48
30
56
12
42
8
4
24

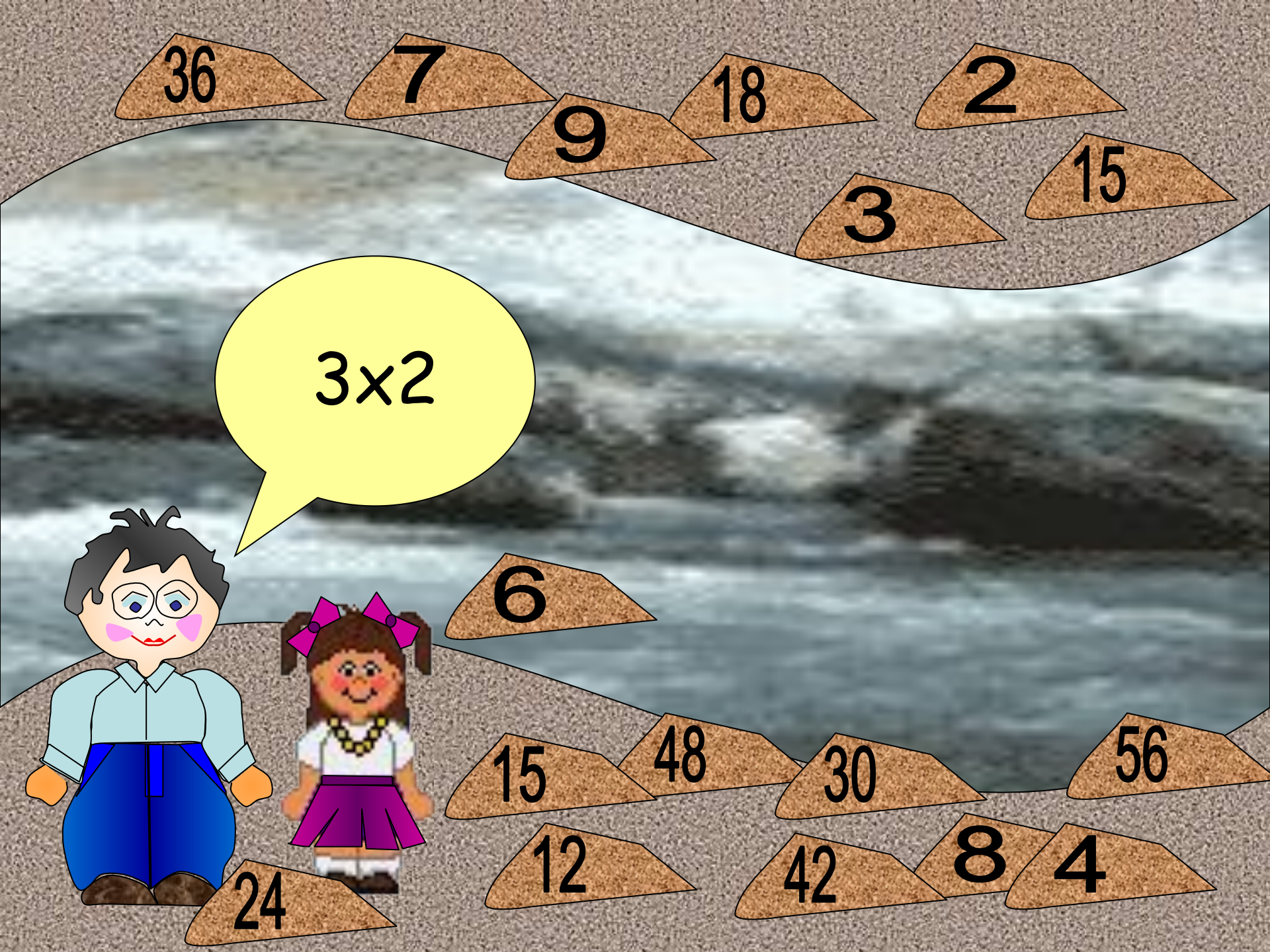
36
7
9
18
2
15
3
3x2
6
15
48
30
56
12
42
8
4
24

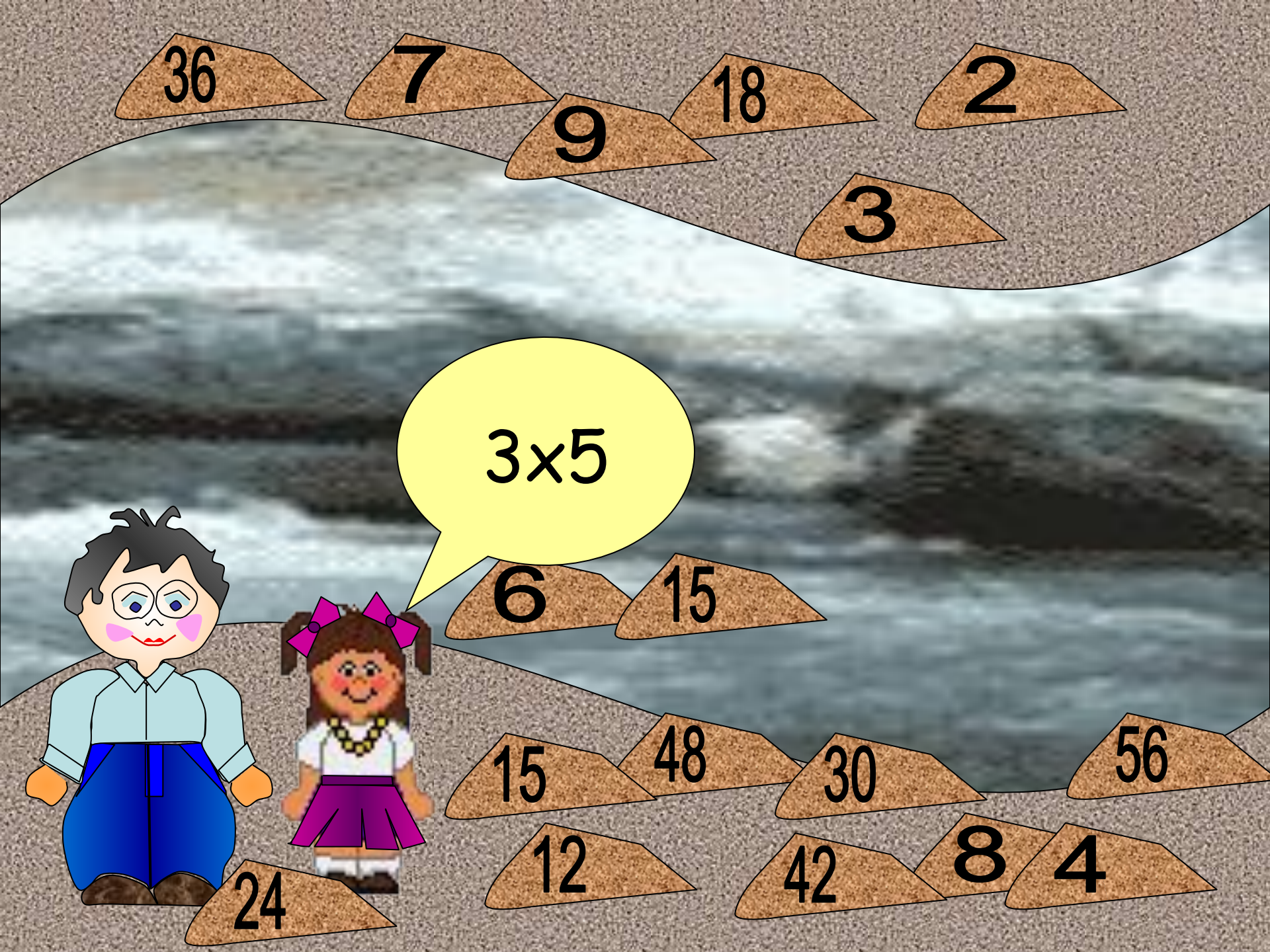
36
7
9
18
2
3
3x5
6
15
15
48
30
56
12
42
8
4
24

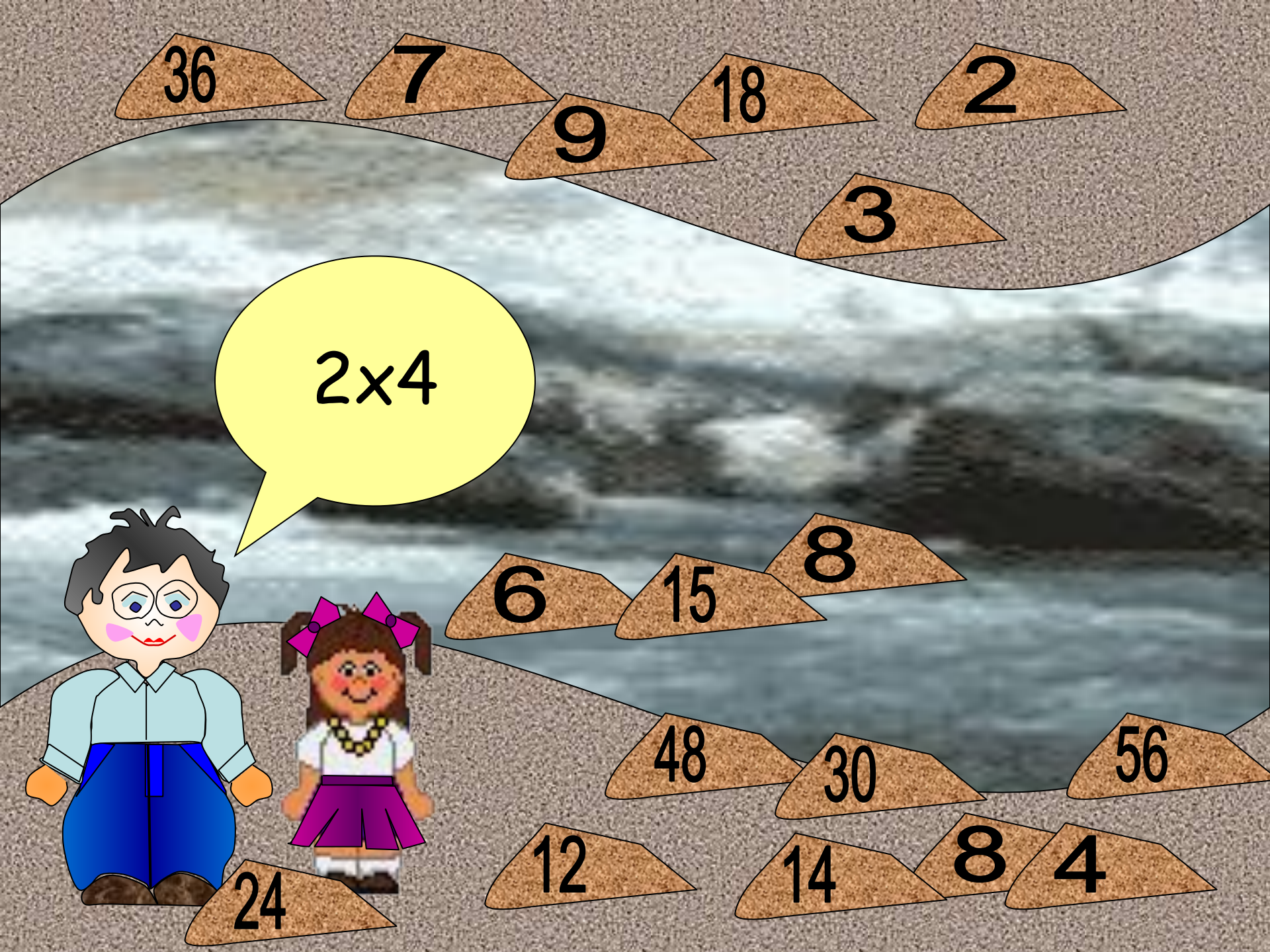
36
7
9
18
2
3
2x4
6
15
8
48
30
56
12
14
8
4
24

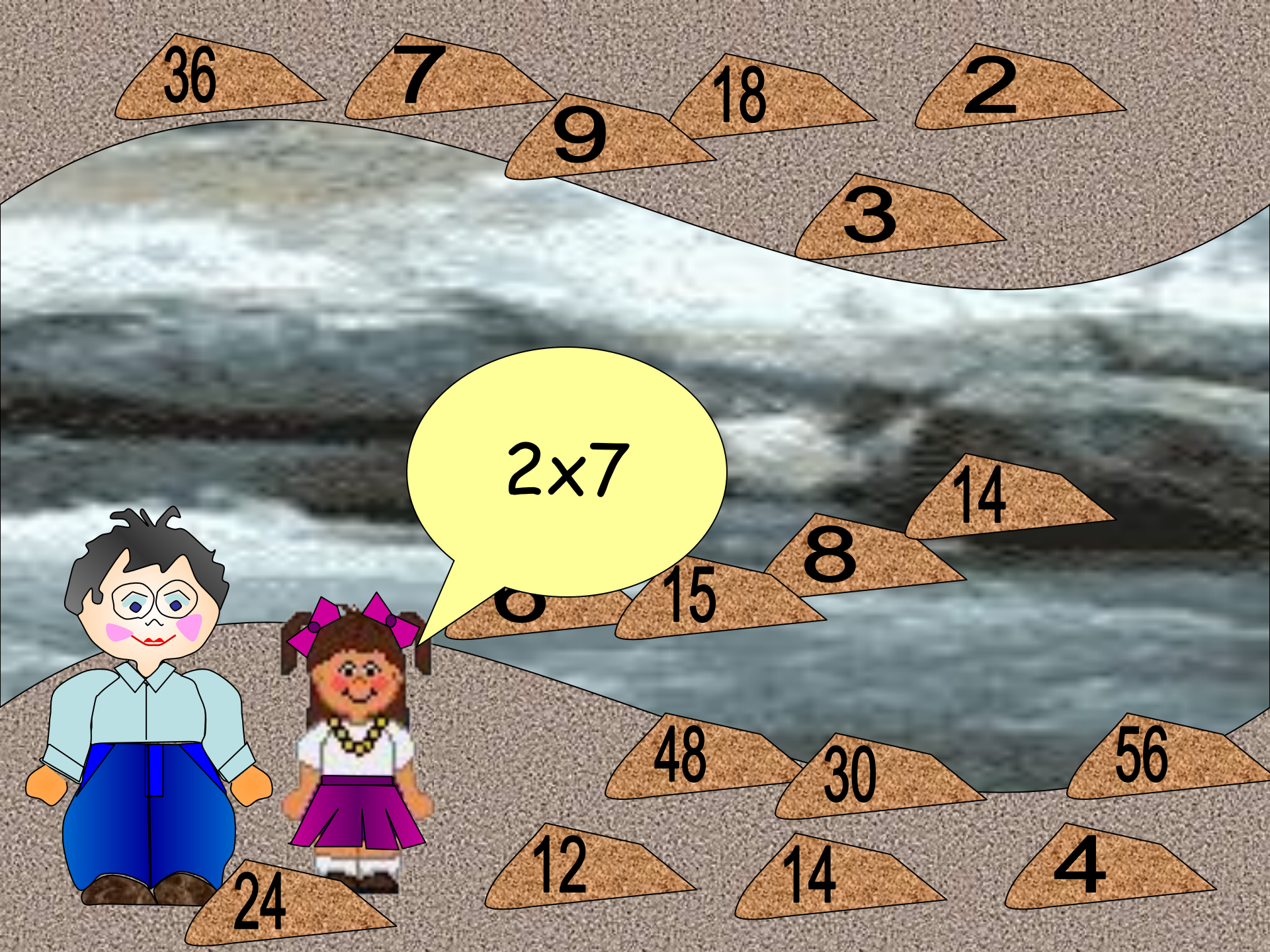
36
7
9
18
2
3
2x7
14
8
15
48
30
56
12
14
4
24

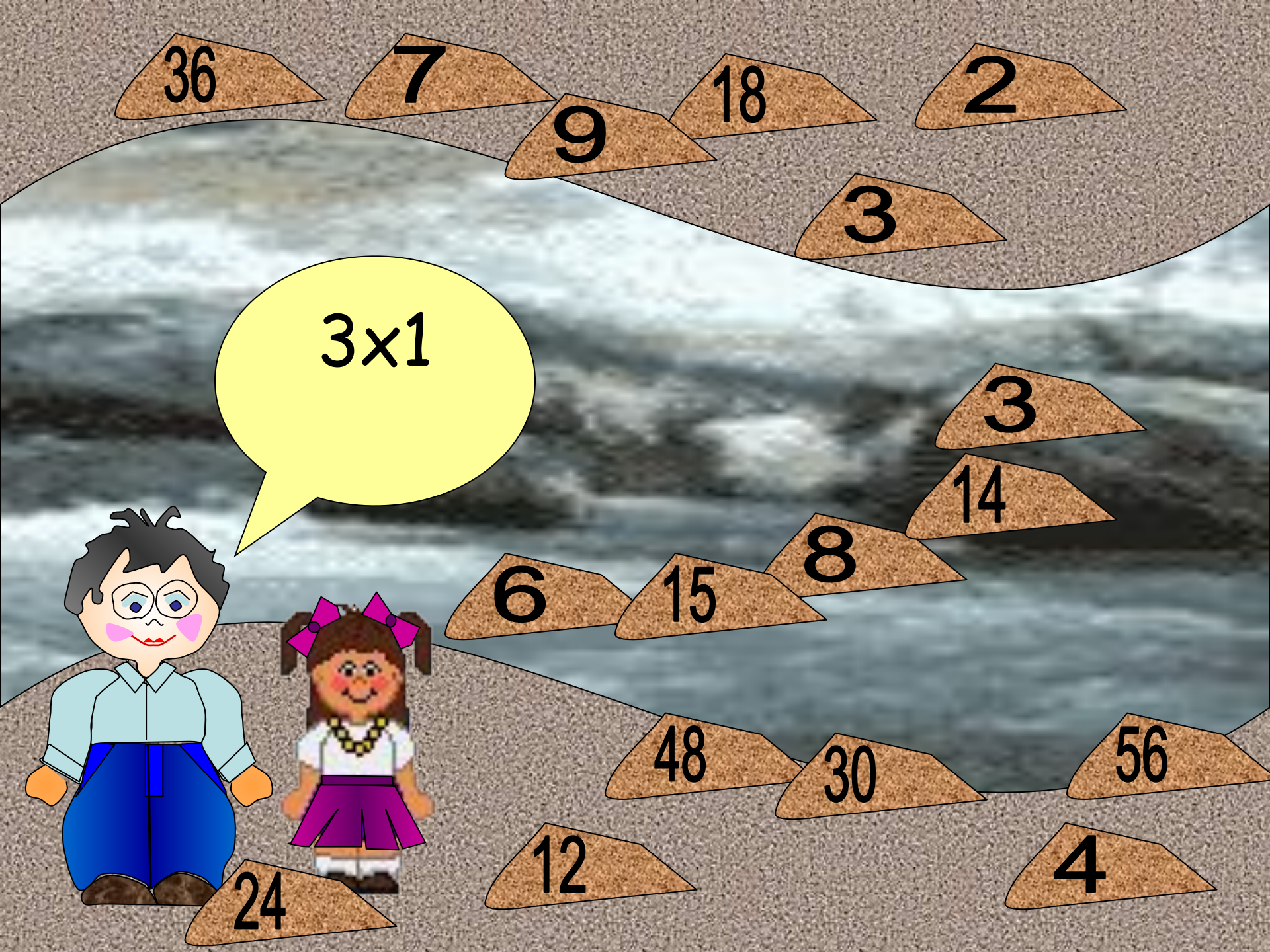
36
7
9
18
2
3
3x1
3
14
8
6
15
48
30
56
12
4
24

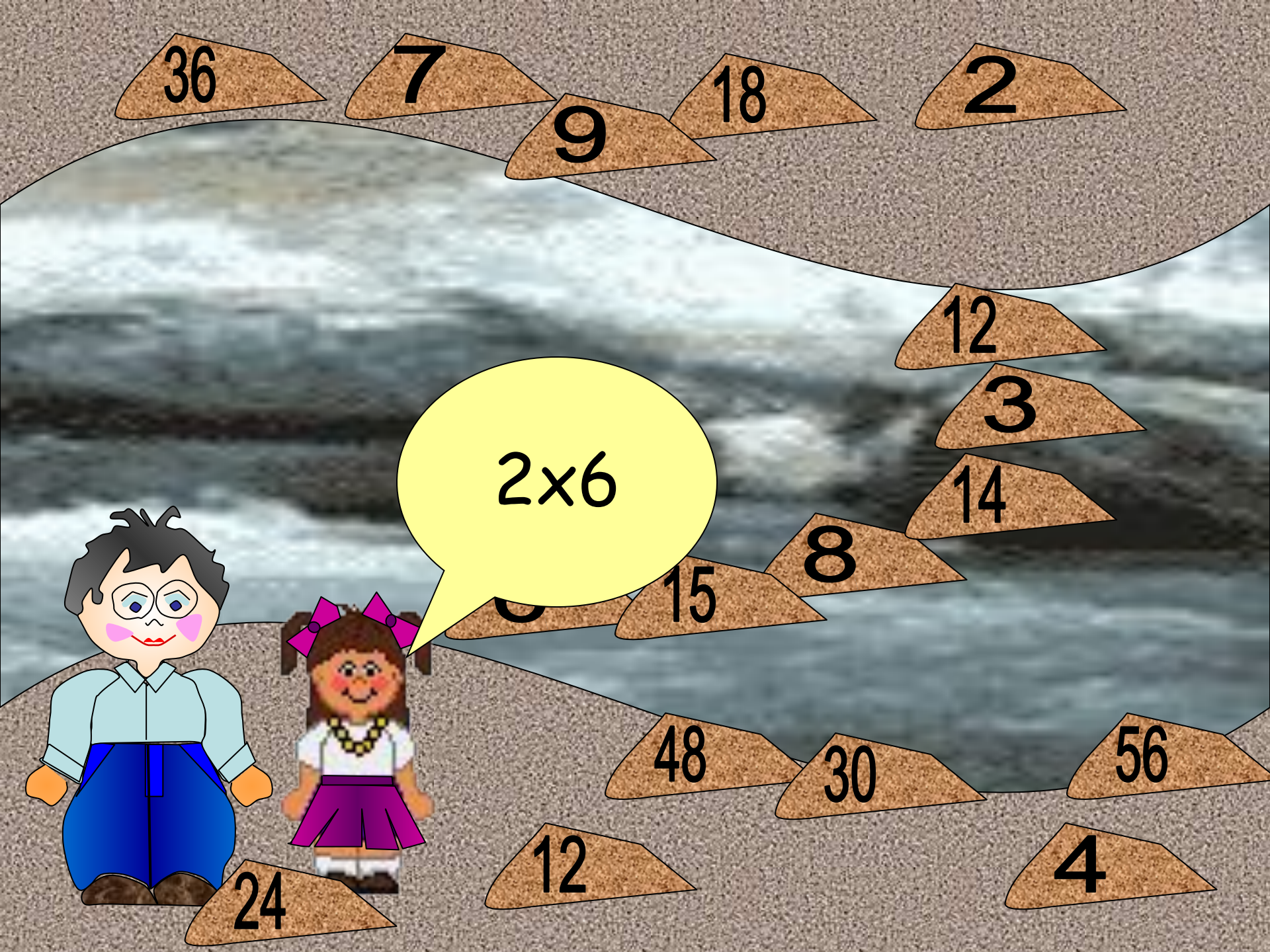
36
7
9
18
2
12
3
14
8
15
2x6
48
30
56
12
4
24

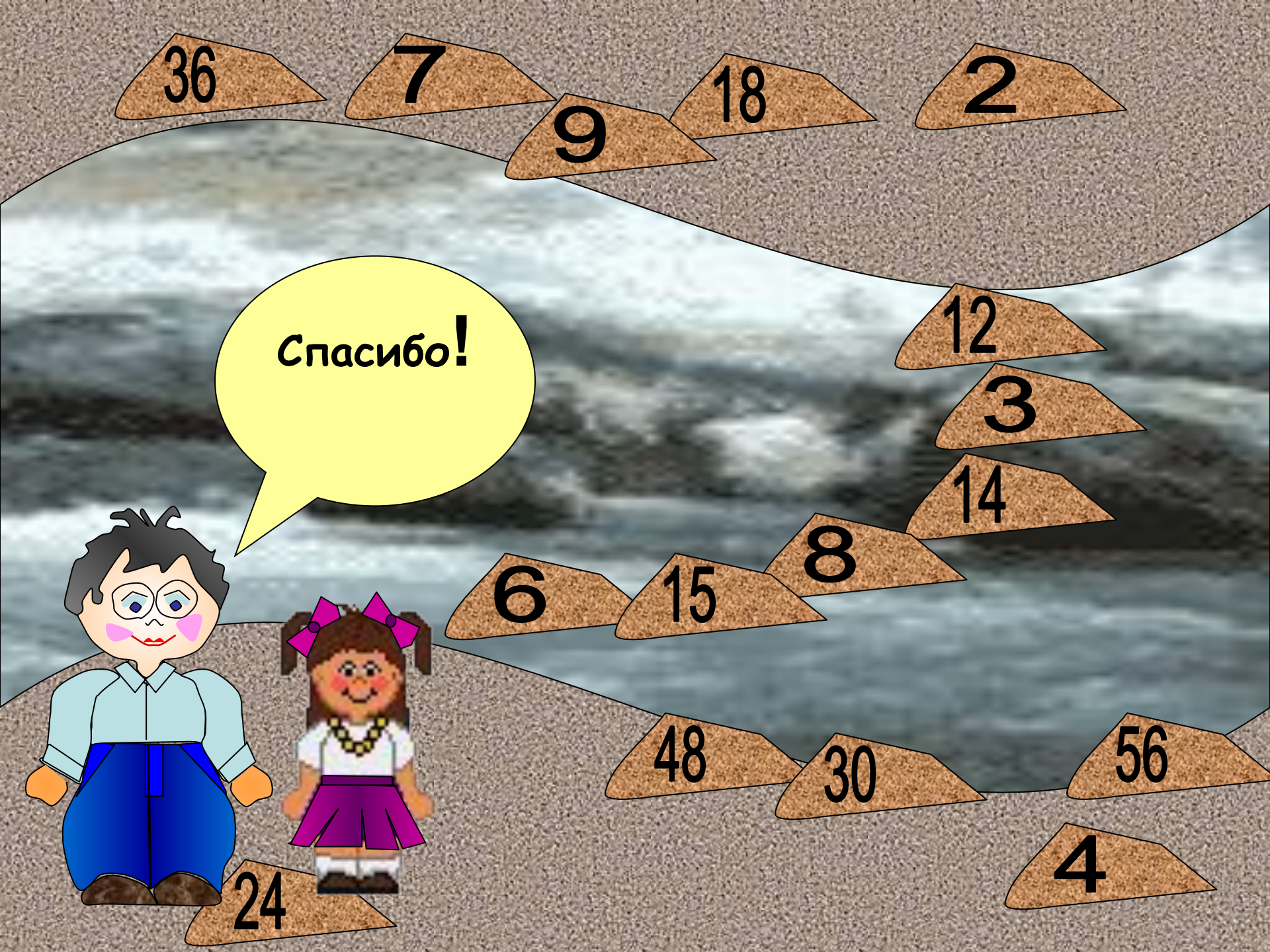
36
7
9
18
2
Спасибо!
12
3
14
8
6
15
48
30
56
4
24

Физкультминутка.

Поднимает руки класс
– это **раз,**
Повернулась голова
- это **два,**
Руки вниз, вперёд
смотри – это **три,**
Руки в стороны пошире
разверни - на **четыре**.
С силой их к плечам
прижать – это **пять**.
Всем ребятам тихо сесть
– это **шесть.**

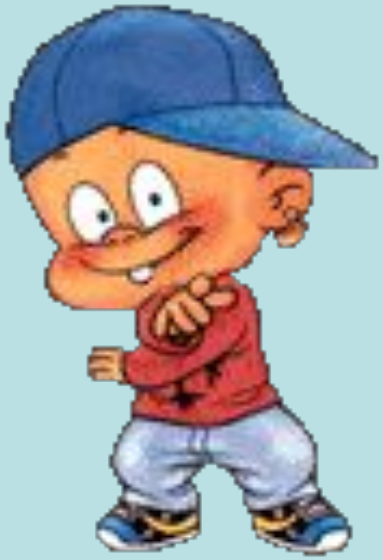

РЕШИТЕ ЗАДАЧУ!!!

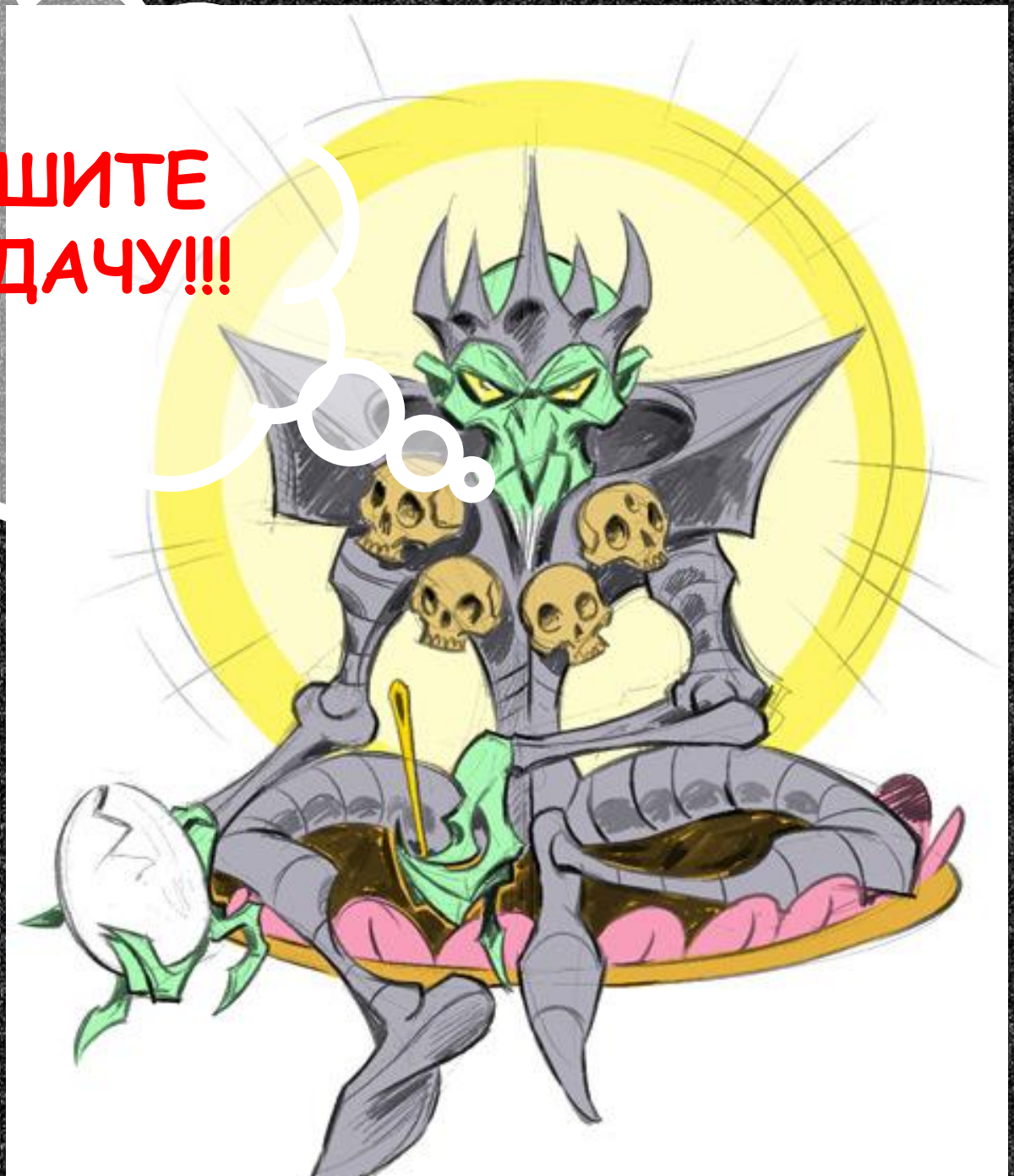

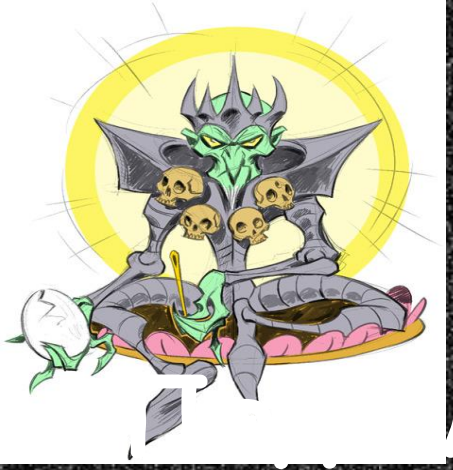

Задача

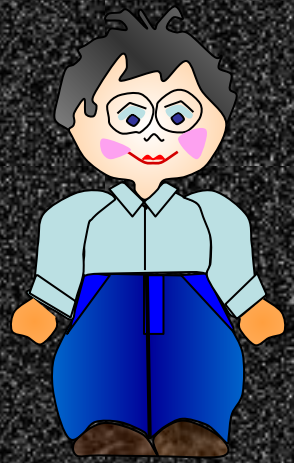

Жилье Кощея большое, но состоит оно из двух залов. Длина первого зала 11 метров, а второй зал на 3 метра короче. Сколько метров в двух залах?

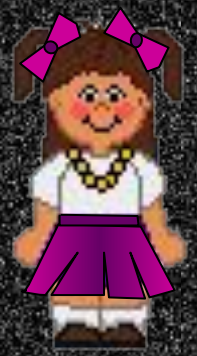

Краткая запись

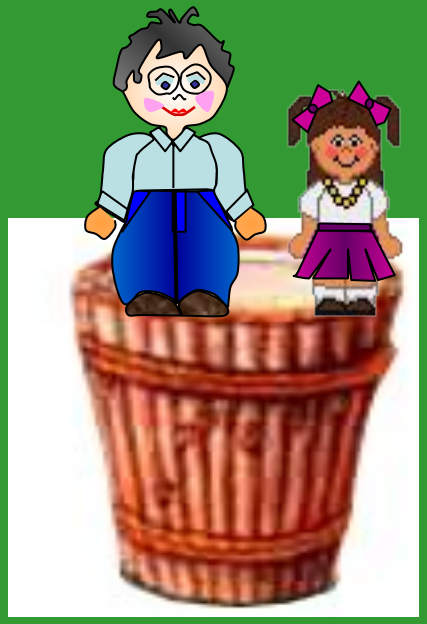

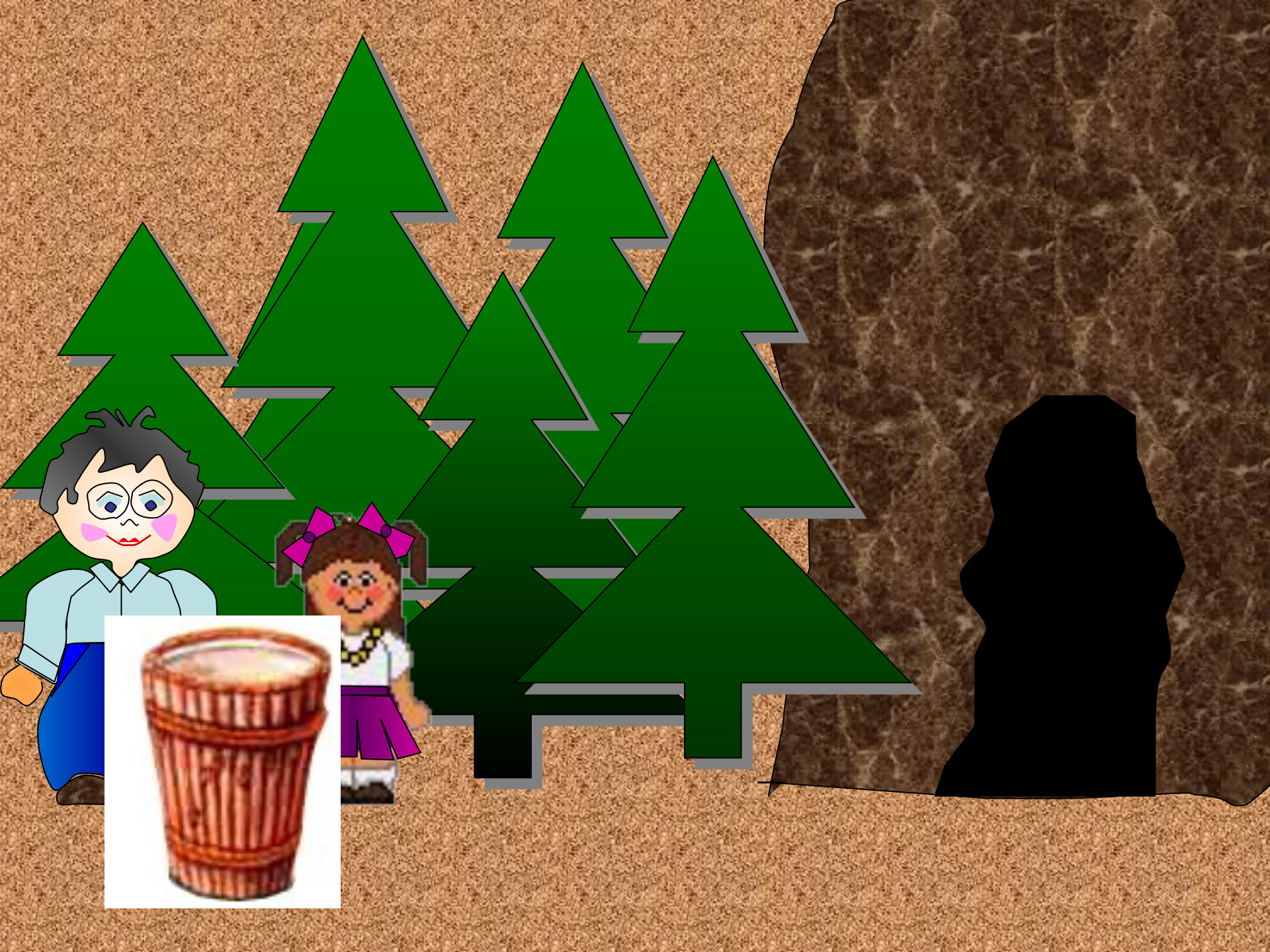

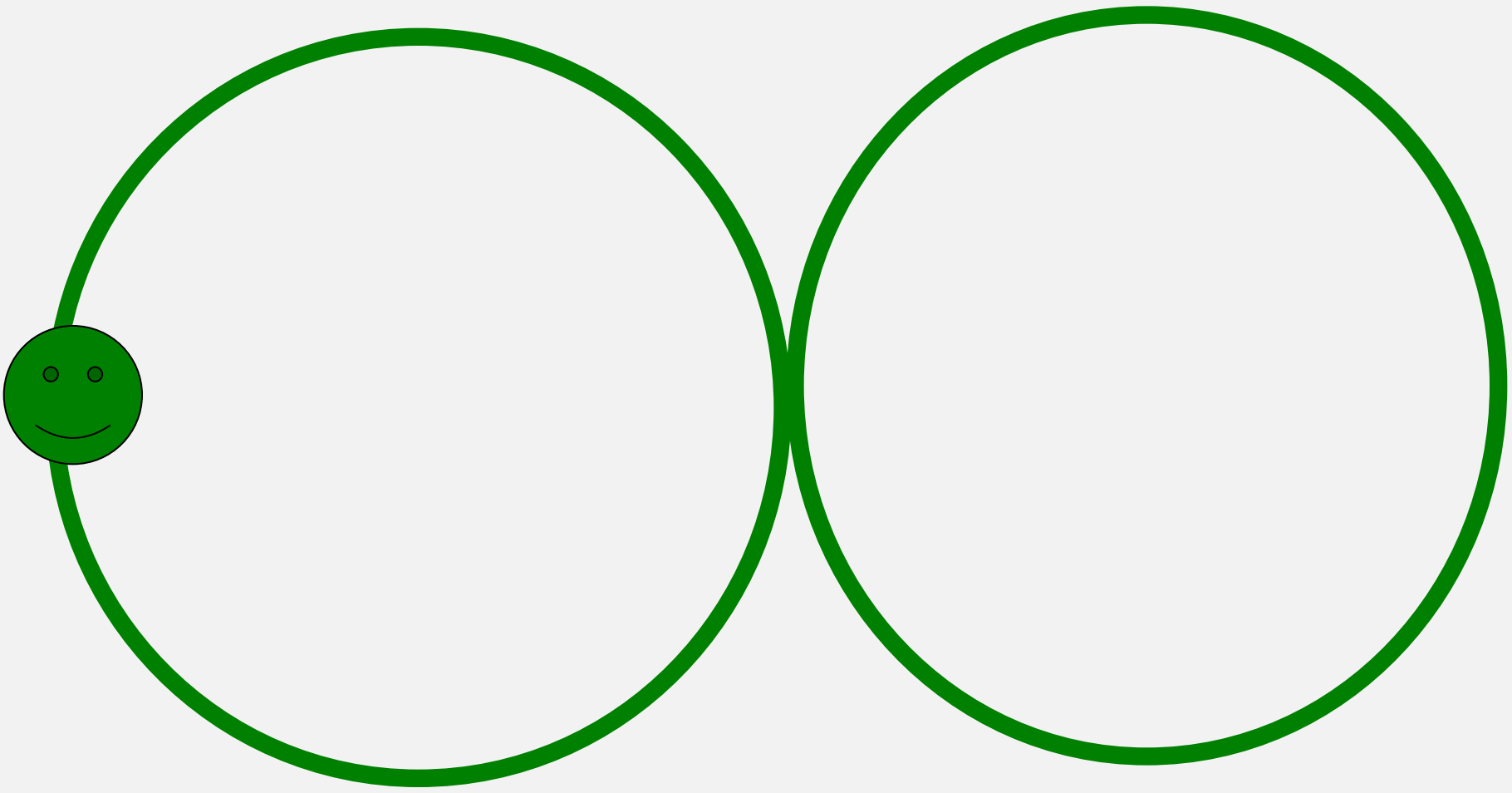

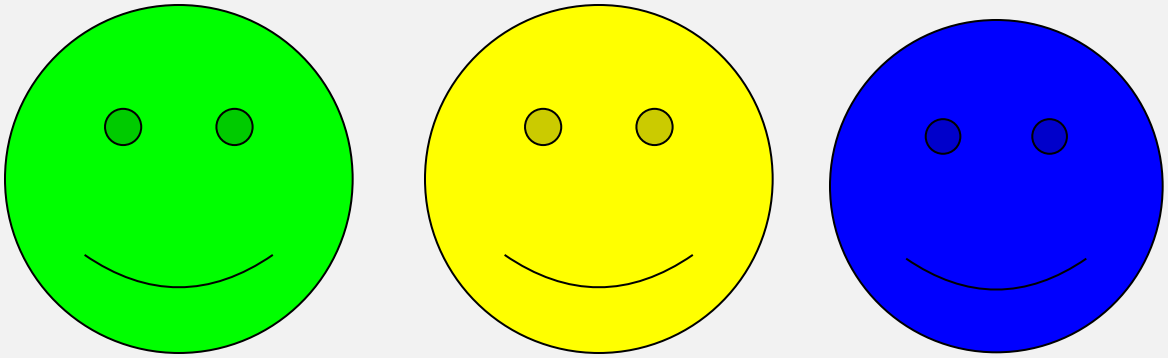

- 1 зал – 11 м
- 2 зал -? на 3 м короче, чем

?

Ответ: 19 метров в двух залах.

2x4+9 = 11

14:2+7 = 17

50-10 = 14

30+10 = 24

80-20 = 40

= 60

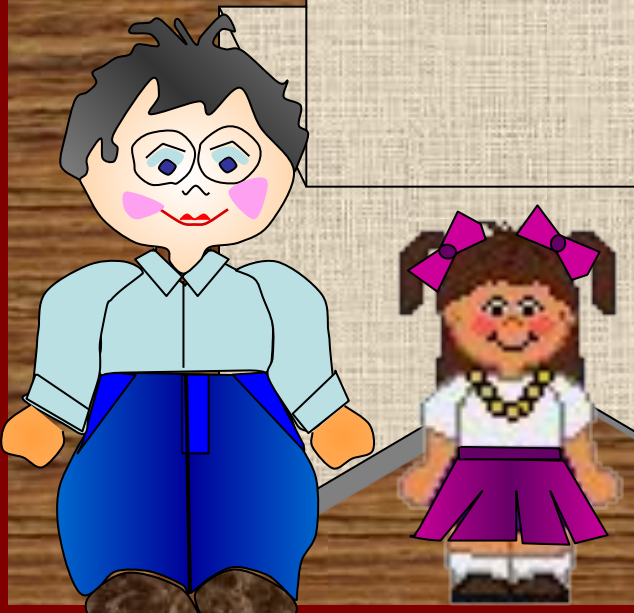

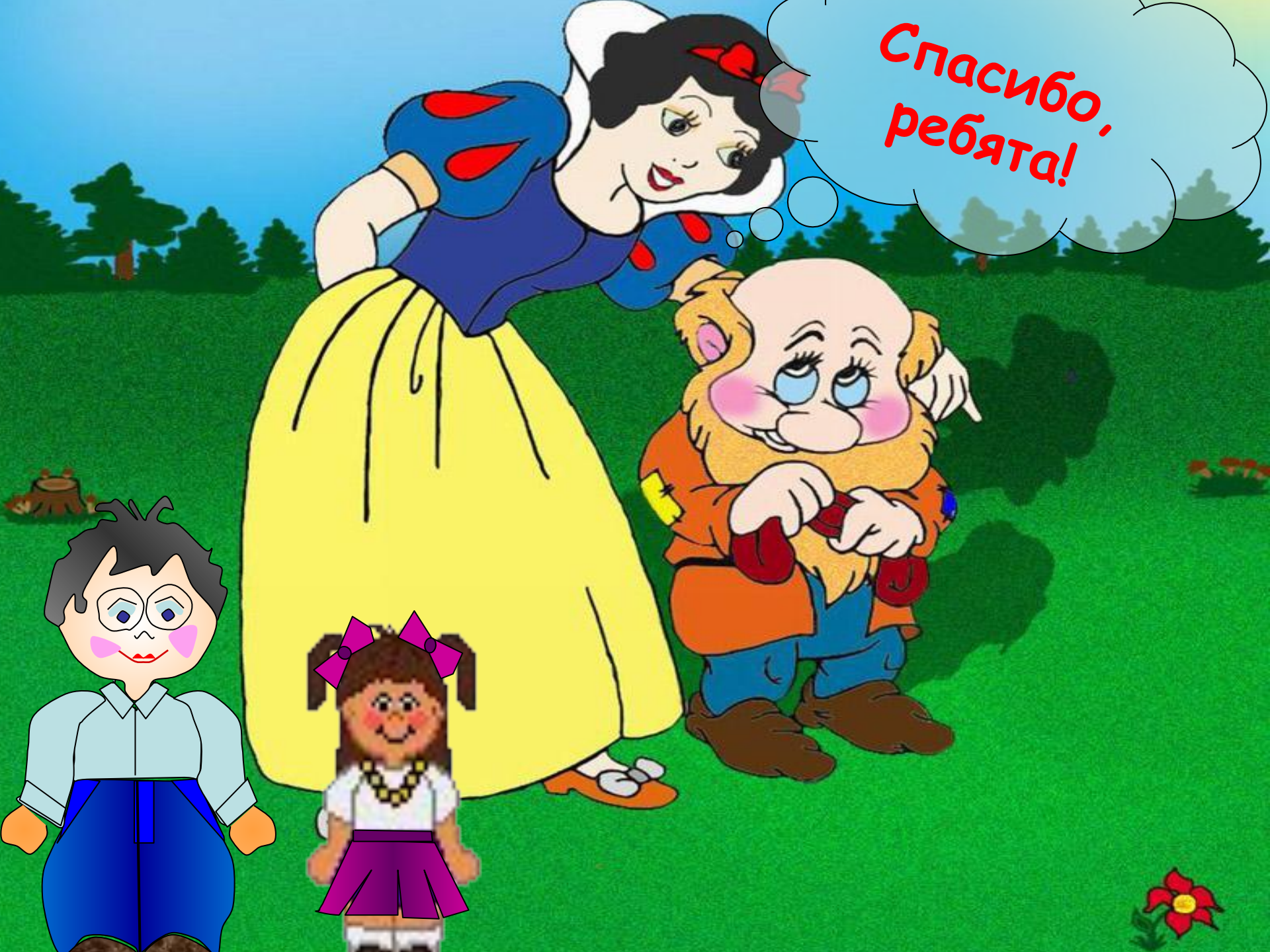
Спасибо, ребята!

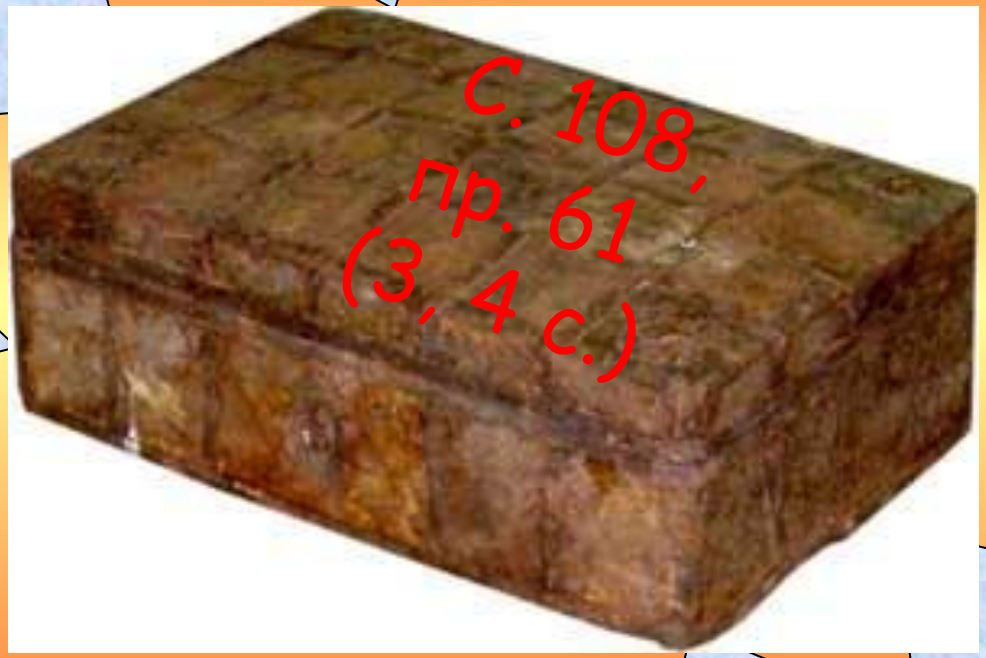

С. 108,
пр. 61
(3, 4 с.)

На уроке я:
учился…
Мне понравилось…

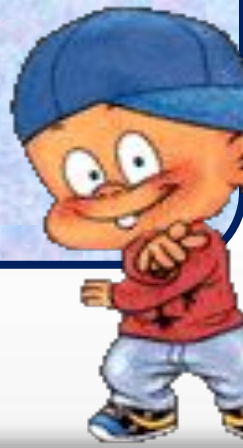

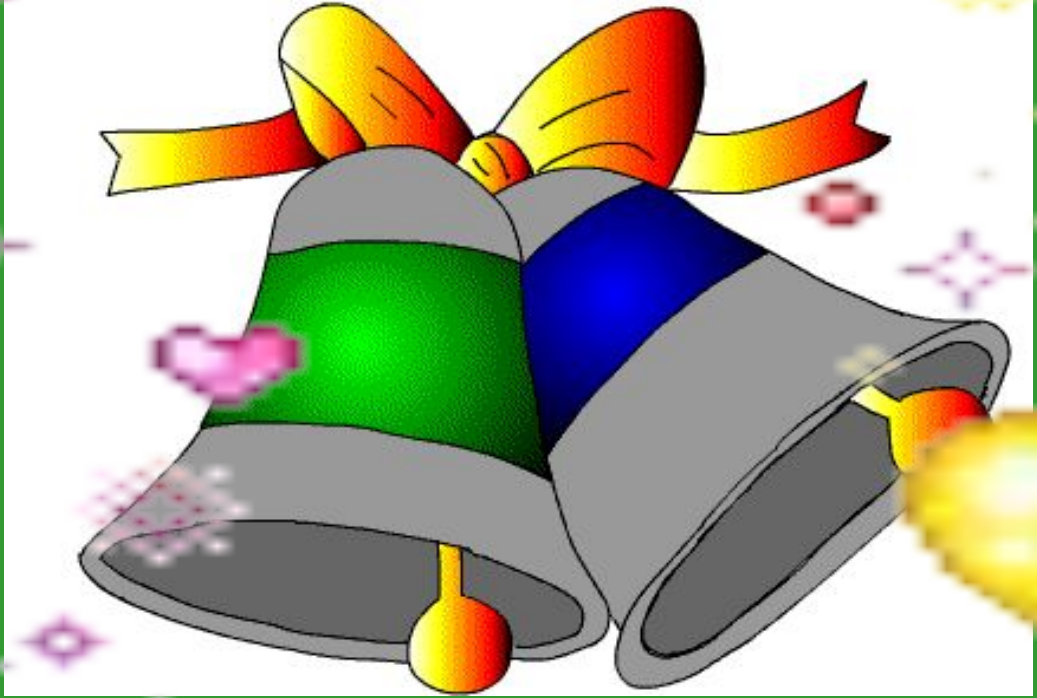

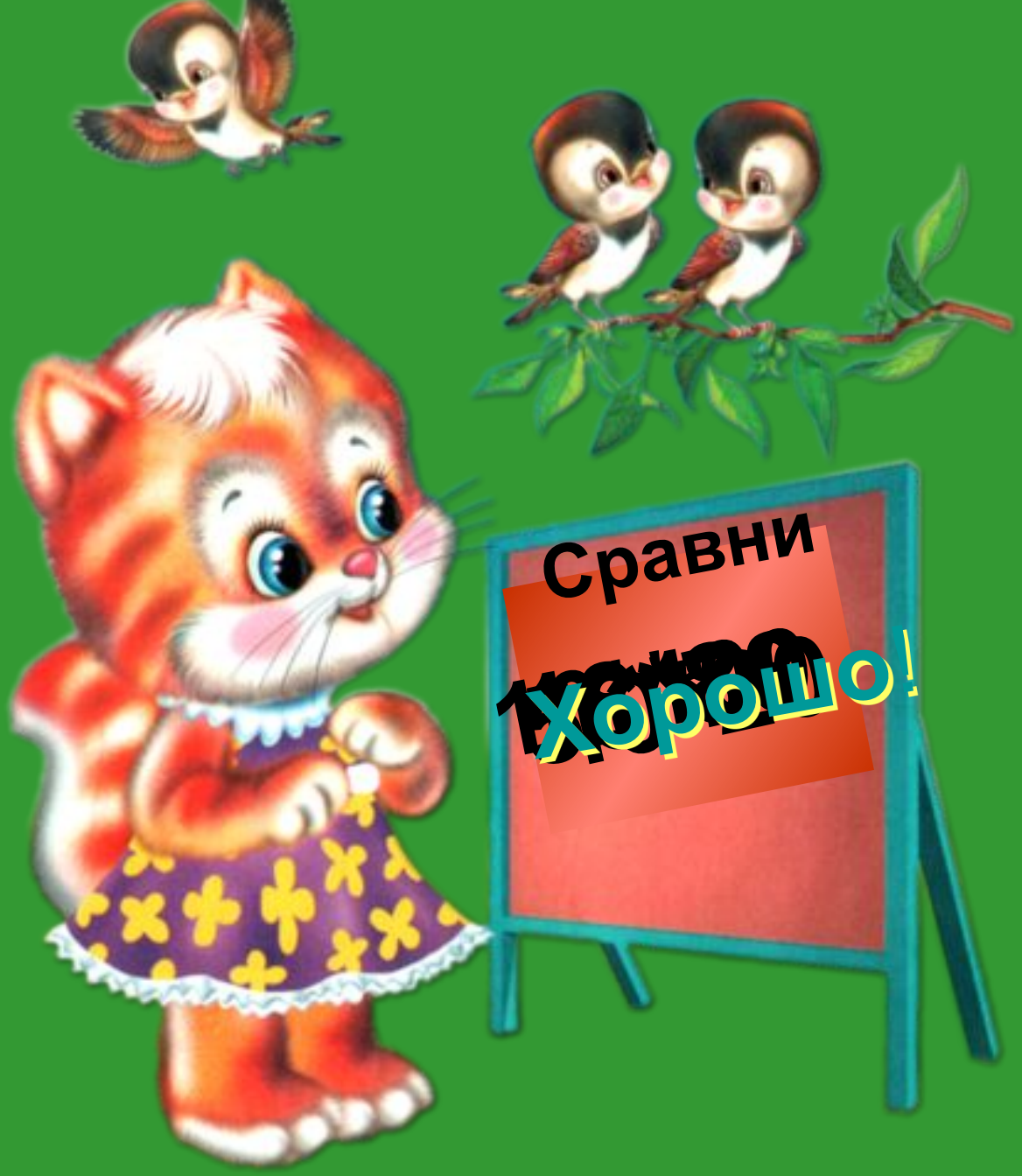
Сравни
1
Хорошо!

Кто с детских лет занимается математикой, тот развивает внимание, тренирует свой мозг, свою волю, воспитывает настойчивость и упорство в достижении цели.

(А. Маркушевич)