Математический тест для дошколят

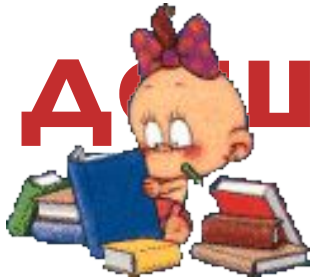

АВТОР: ГЕНСЛЕР НАТАЛЬЯ ВЛАДИМИРОВНА
ВОСПИТАТЕЛЬ КПП
ВОСКРЕСЕНОВСКОЙ СШ

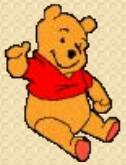

Сколько мячей?

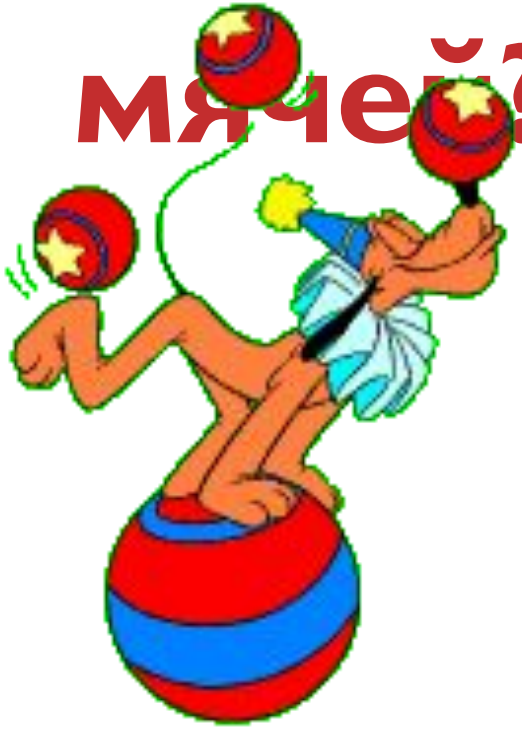

2

5

4

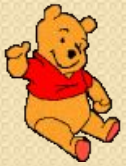

Сколько

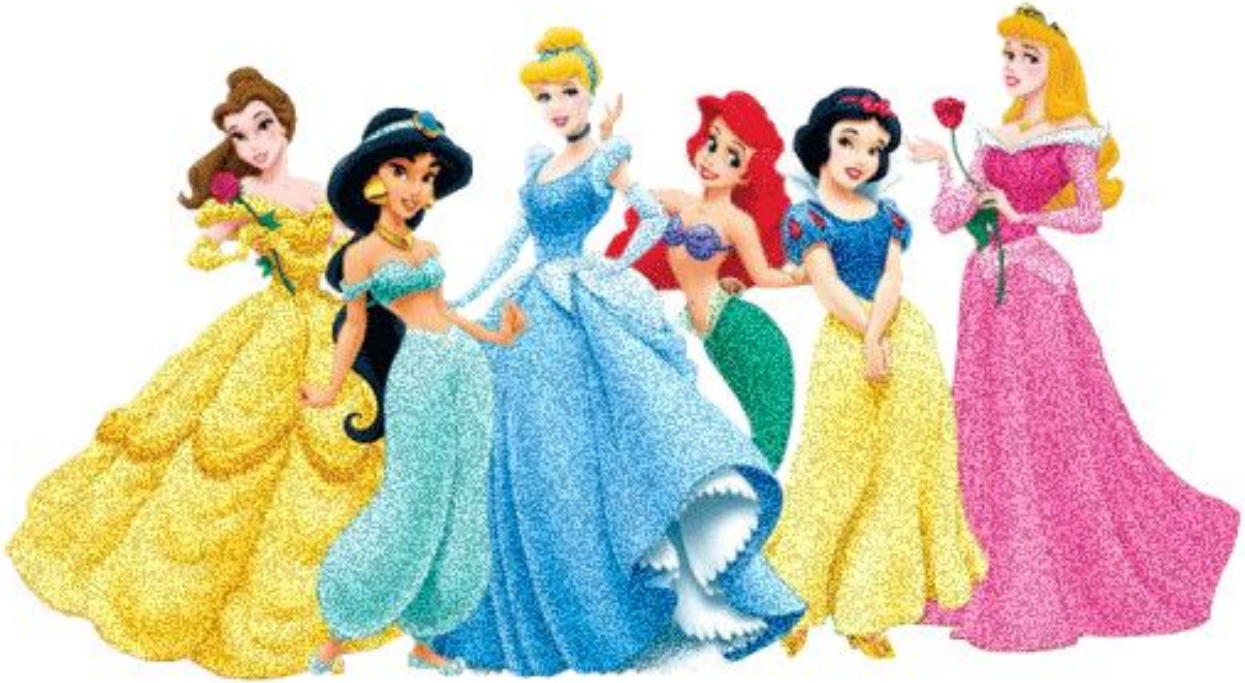

7

6

5

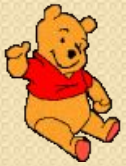

Кто нах0дится слева от черепахи?

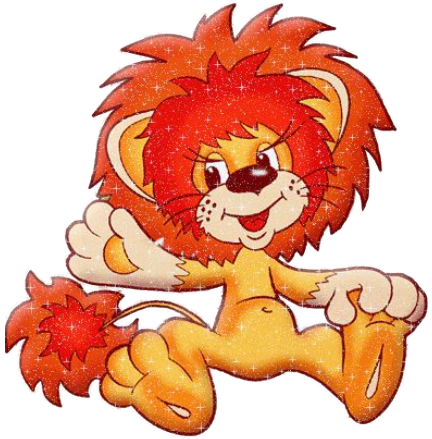

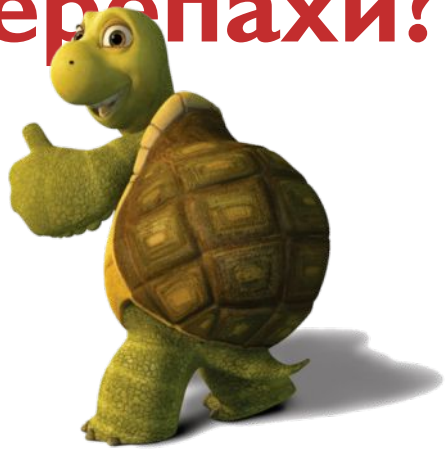

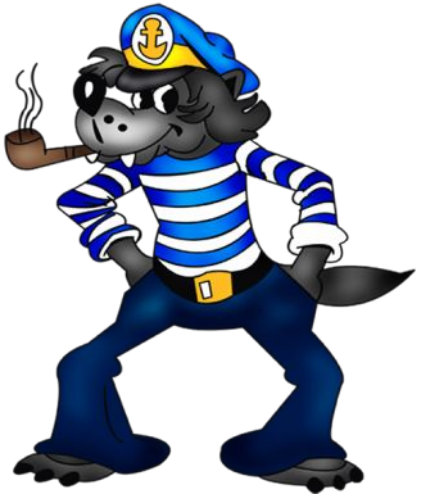

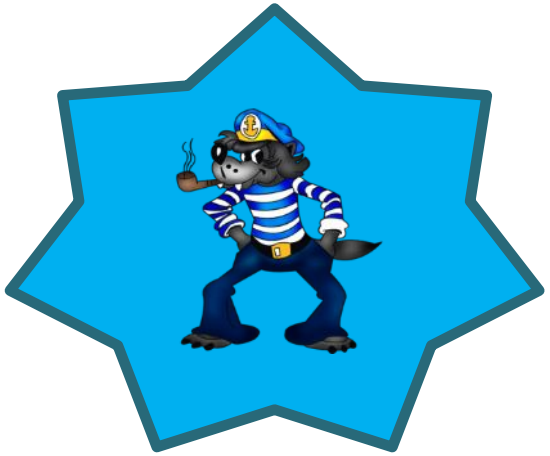

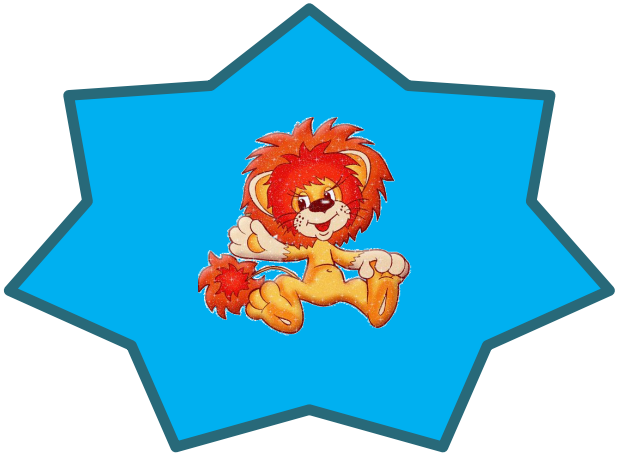

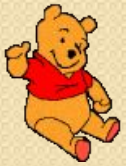

Какая бабочка самая большая?

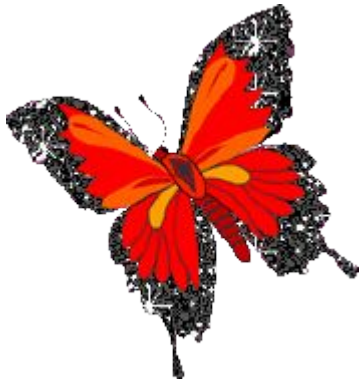

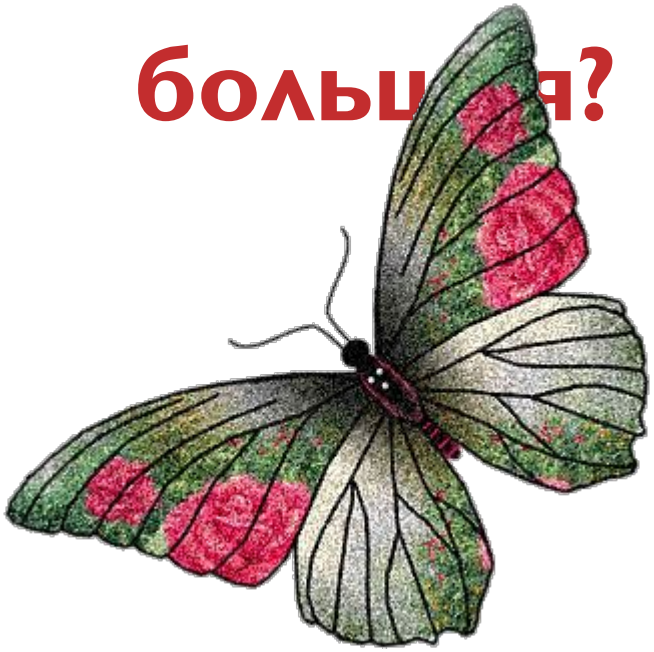

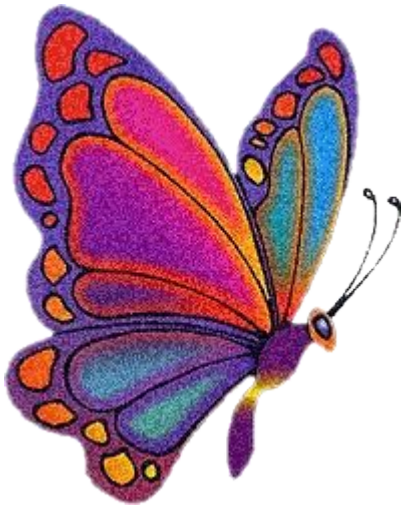

2

Рис. 2

Рис. 3

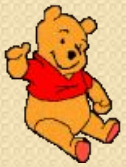

Рис. 1

Кто нах0дится справа от Винни-пуха?

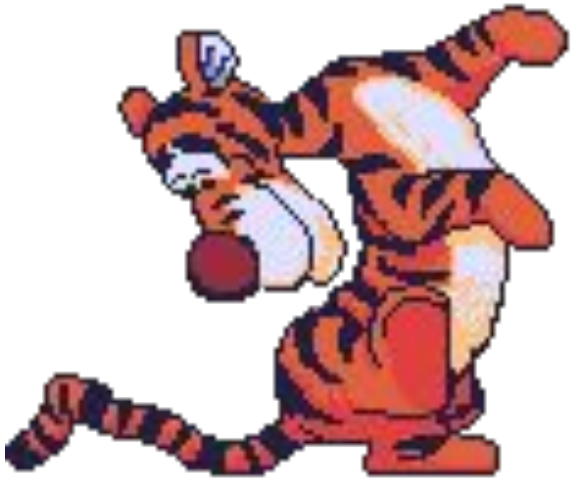

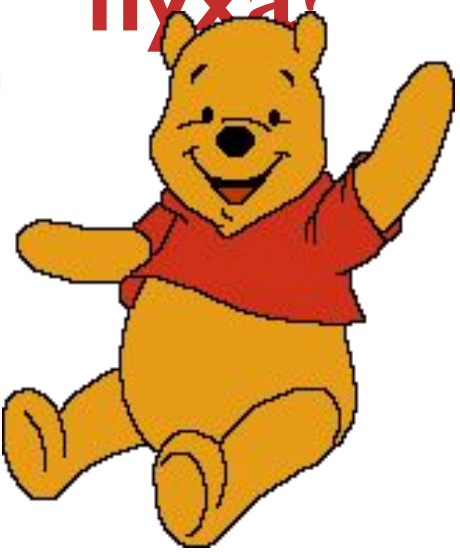

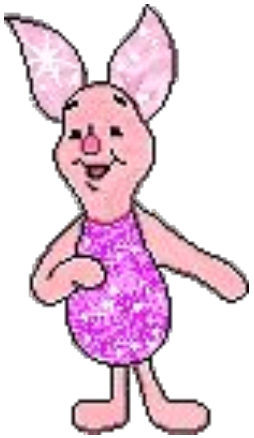

Тигра

Пятачок

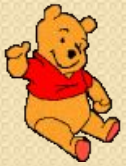

Какой фигуры не хватает?

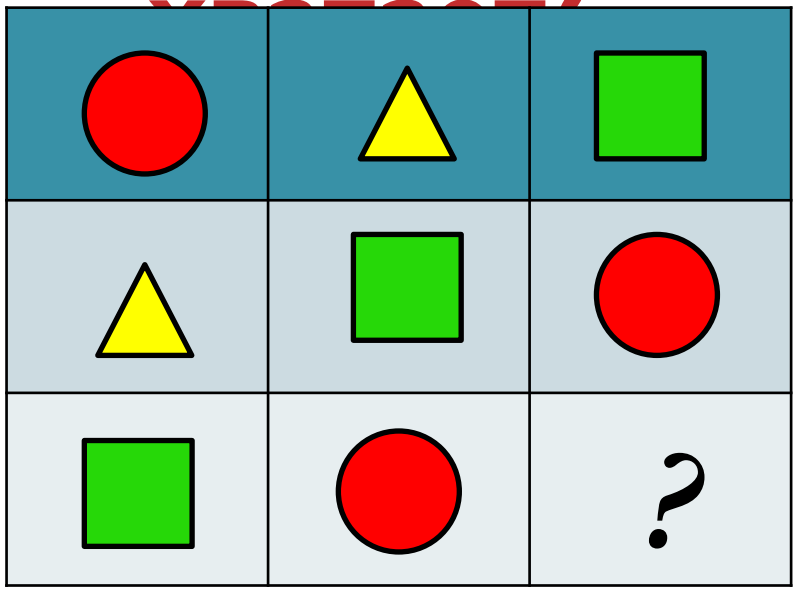

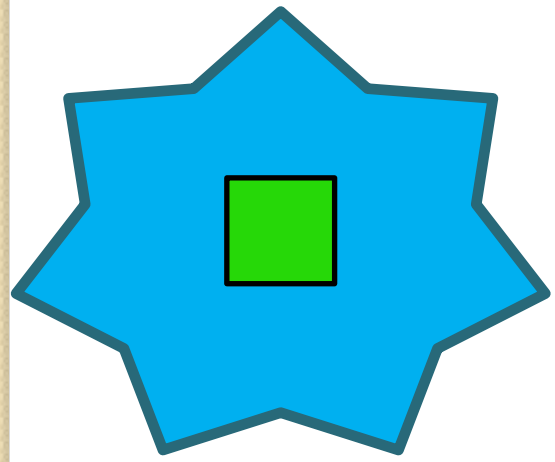

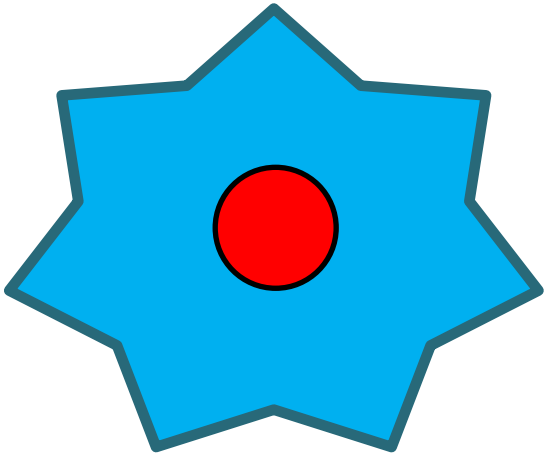

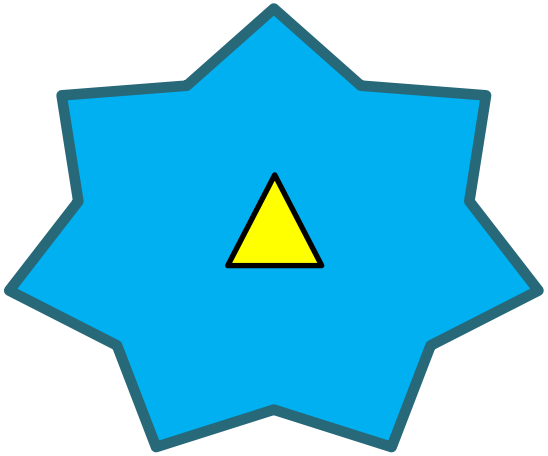

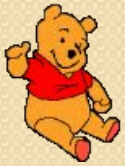

Какой ягоды не

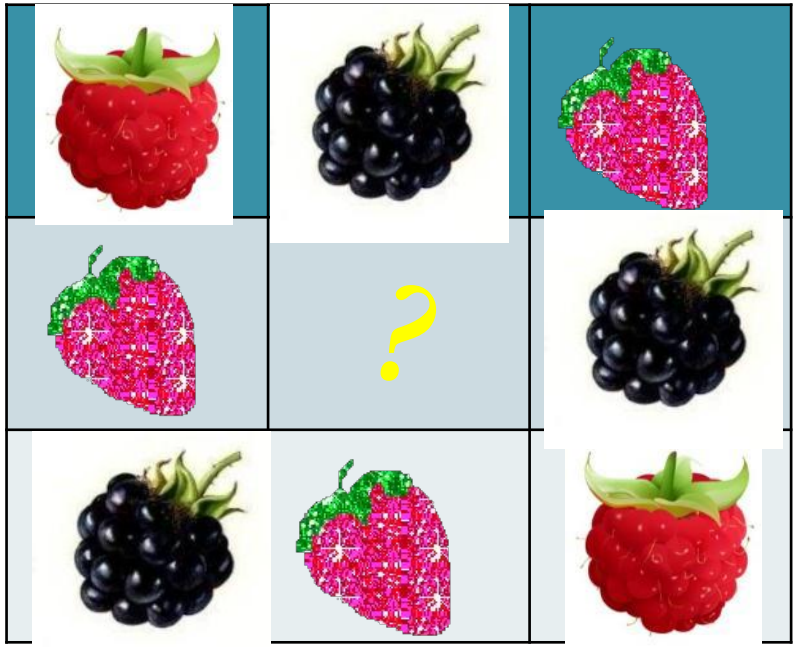

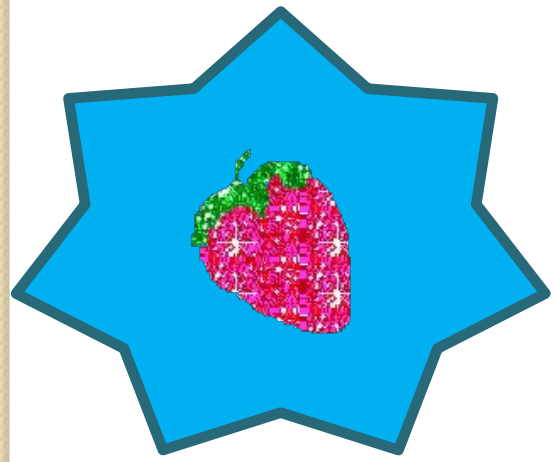

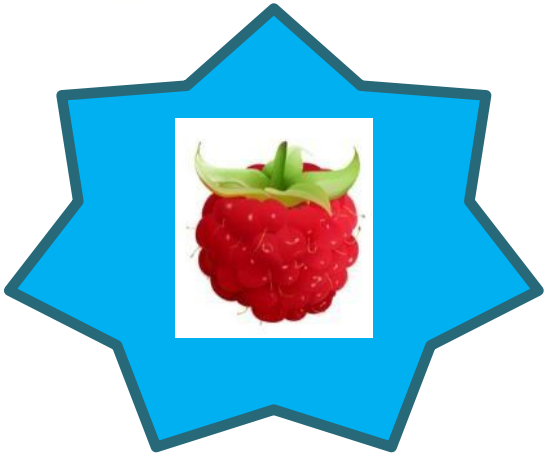

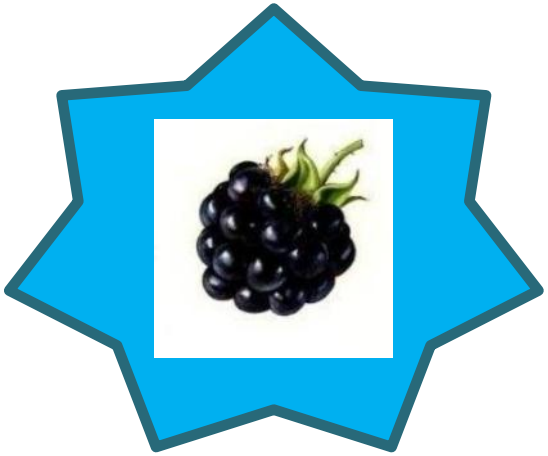

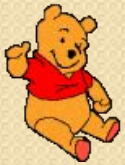

Какое ведёрко самое маленькое?

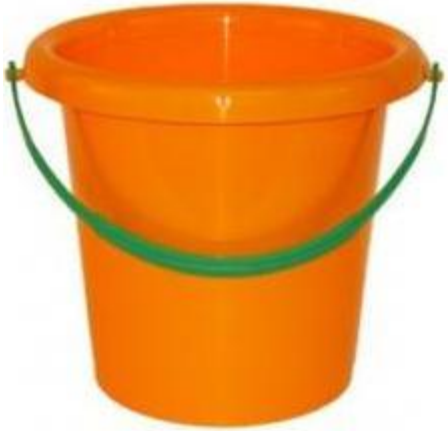

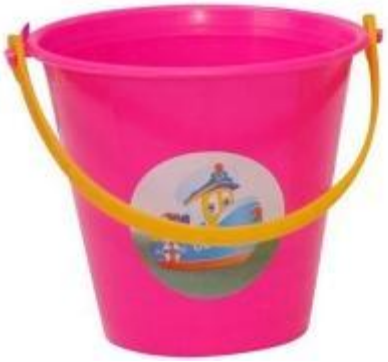

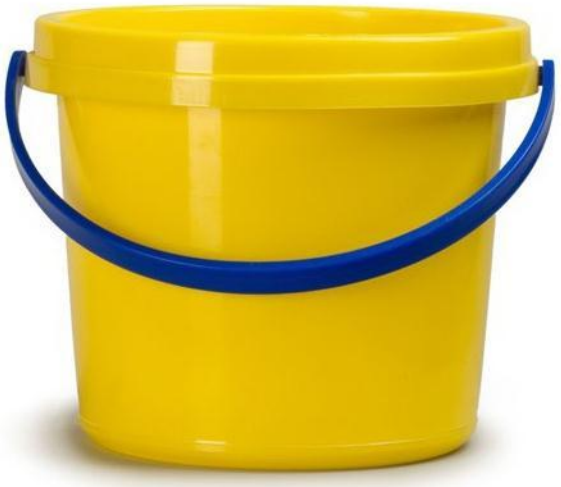

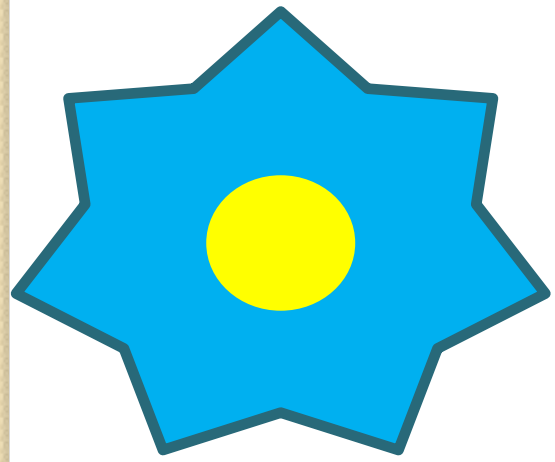

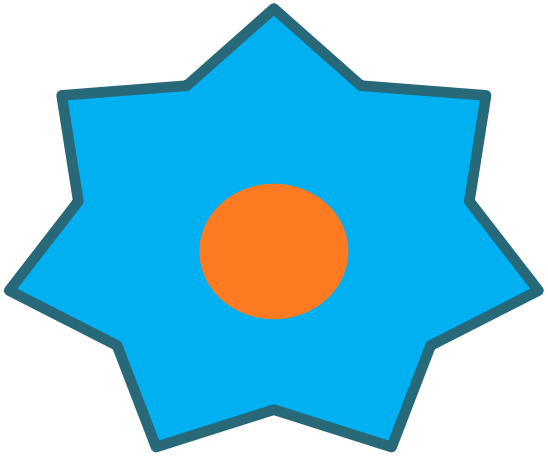

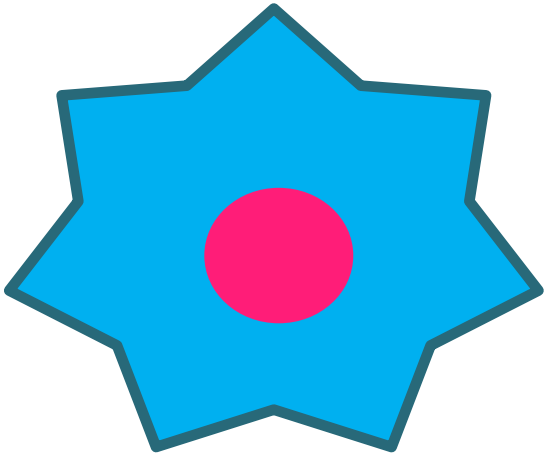

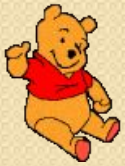

Кто живёт в домике?

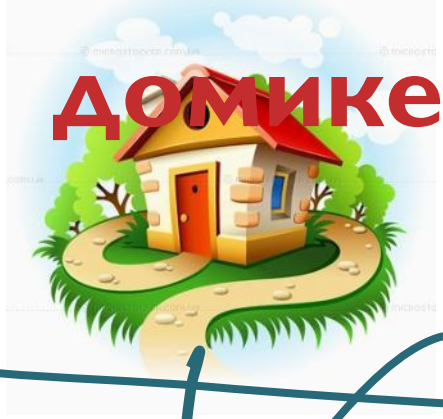

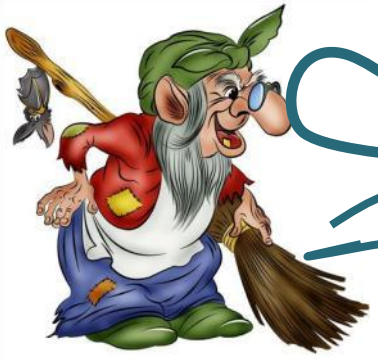

Рис. 1

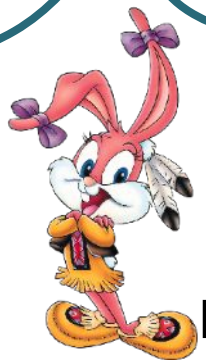

Рис. 2

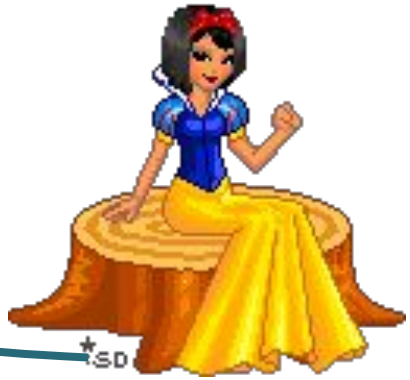

Рис. 3

Рис. 2

Рис. 3

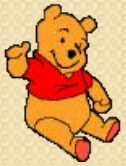

Рис. 1

Какой из углов острый?

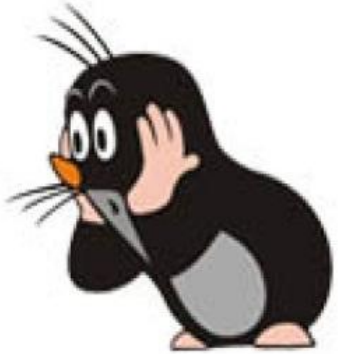

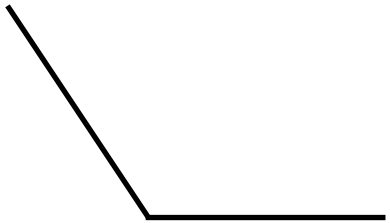

Рис. *1*

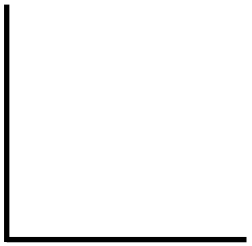

Рис. *2*

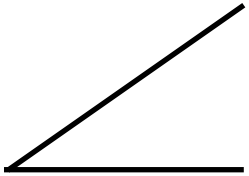

Рис. *3*

Рис. *1*

Рис. *3*

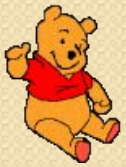

Рис. *2*

Какой из углов тупой?

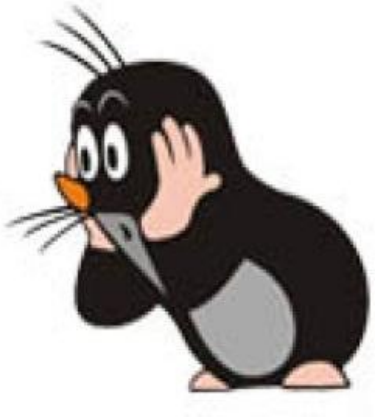

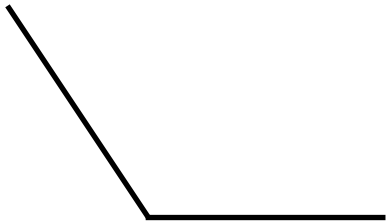

Рис. *1*

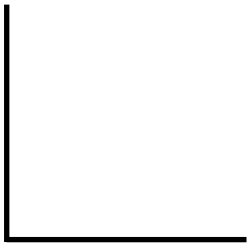

Рис. *2*

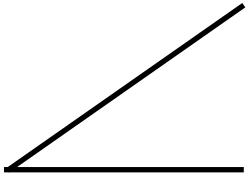

Рис. *3*

Рис. *1*

Рис. *3*

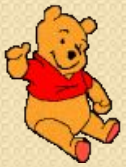

Рис. *2*

Чего больше - фруктов или ягод

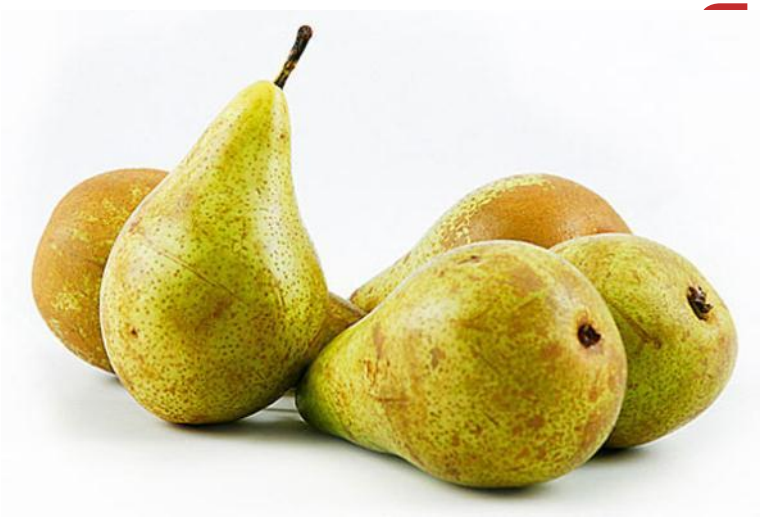

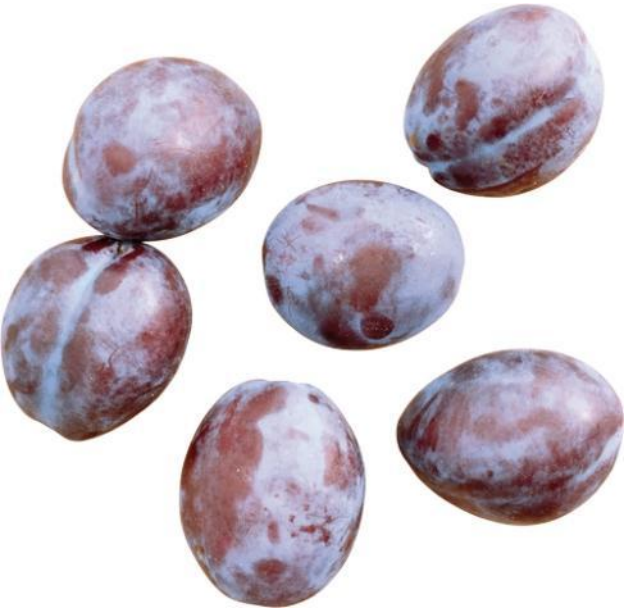

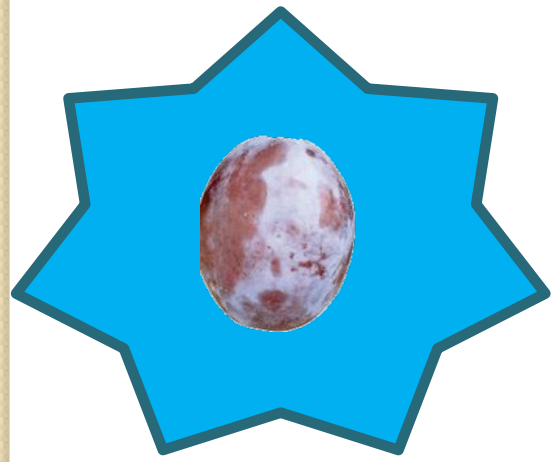

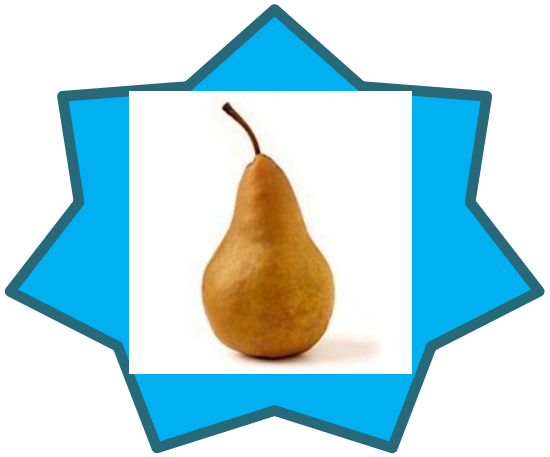

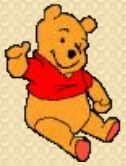

Чего меньше – фруктов или

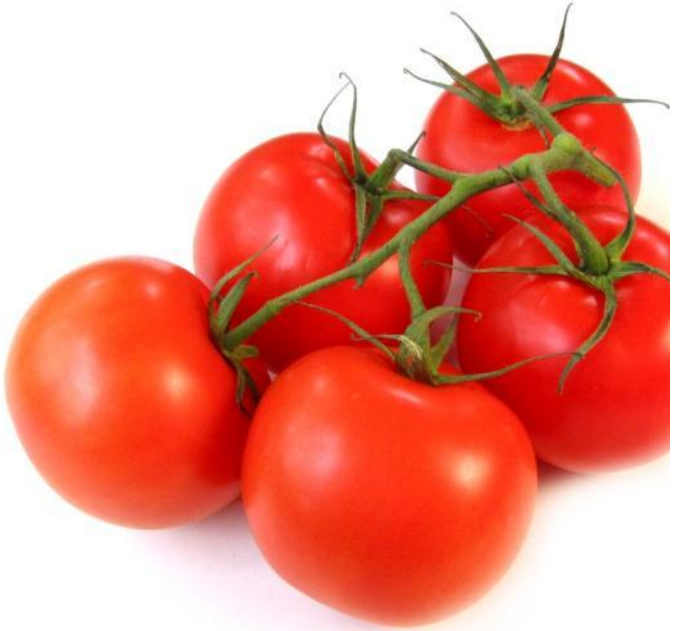

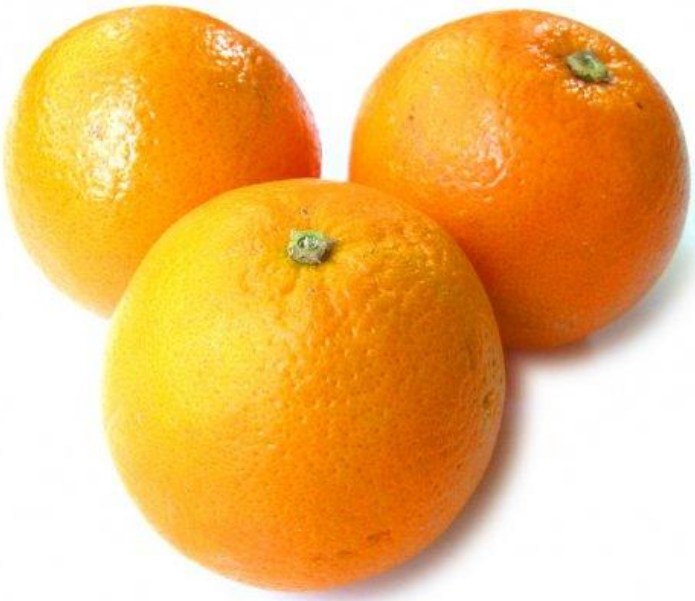

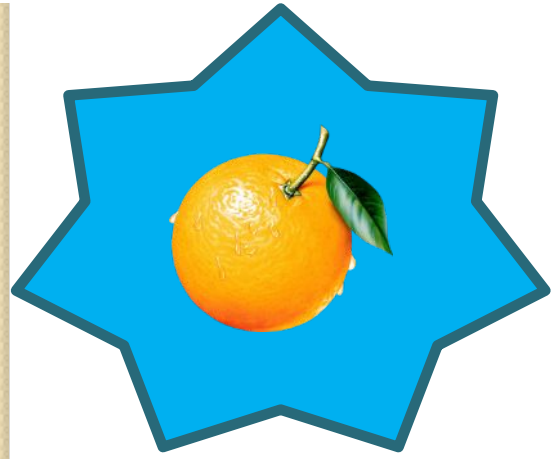

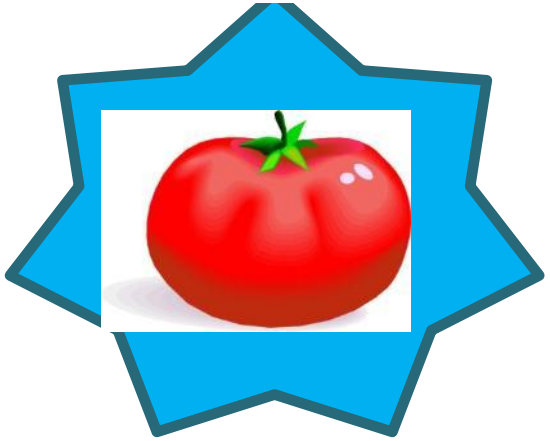

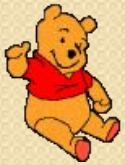

Какое число меньше на 1 число 6, но больше на 1 число 4?

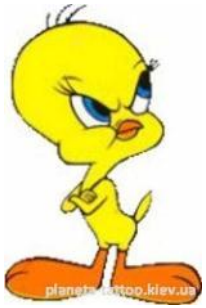

3

5

7

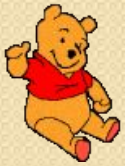

Какое число меньше на 1 число 8, но больше на 1 число 6?

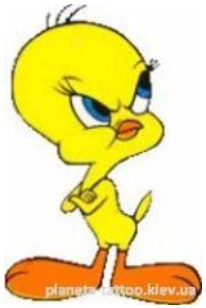

6

7

8

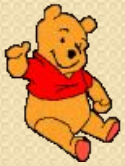

Кто самый

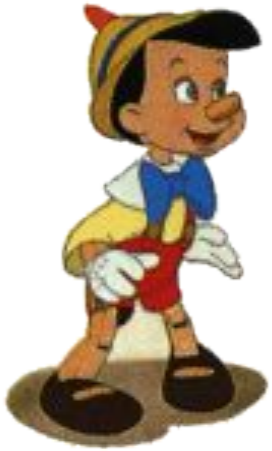

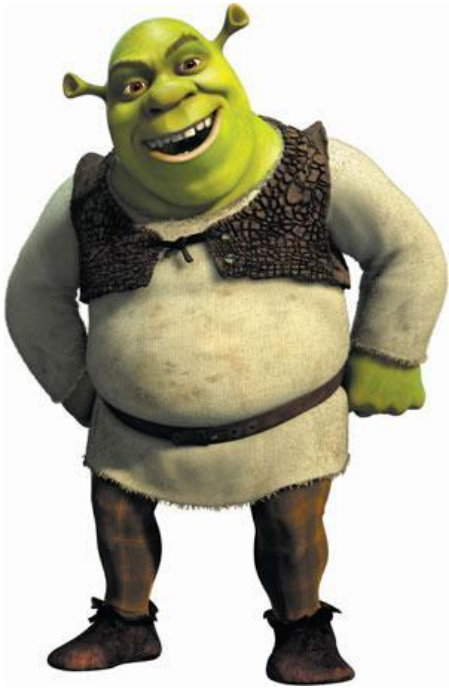

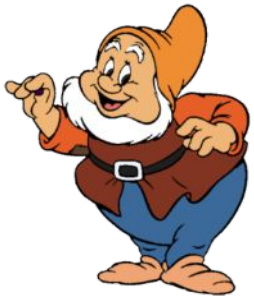

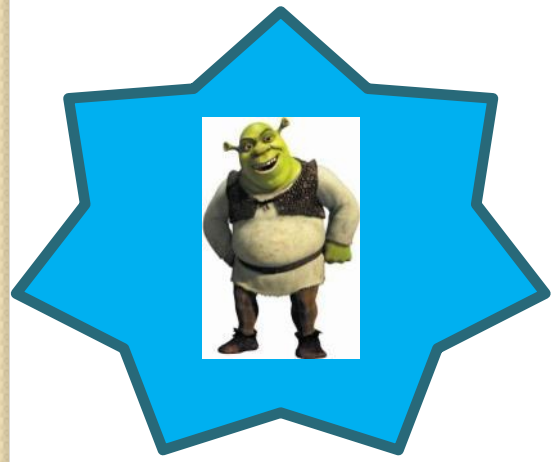

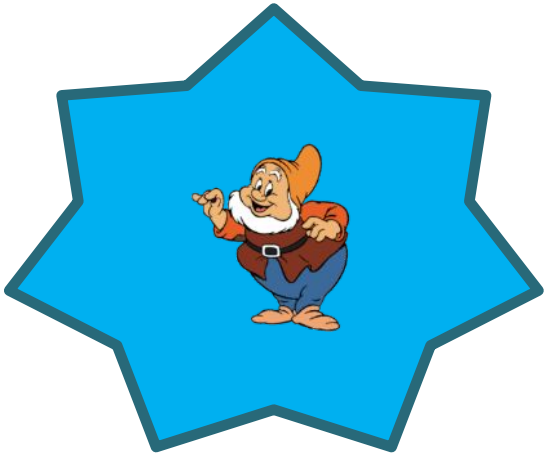

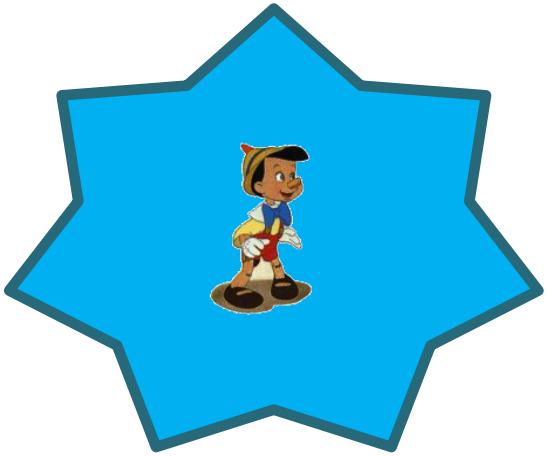

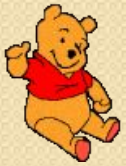

й?

К какому замку подойдет ключ?

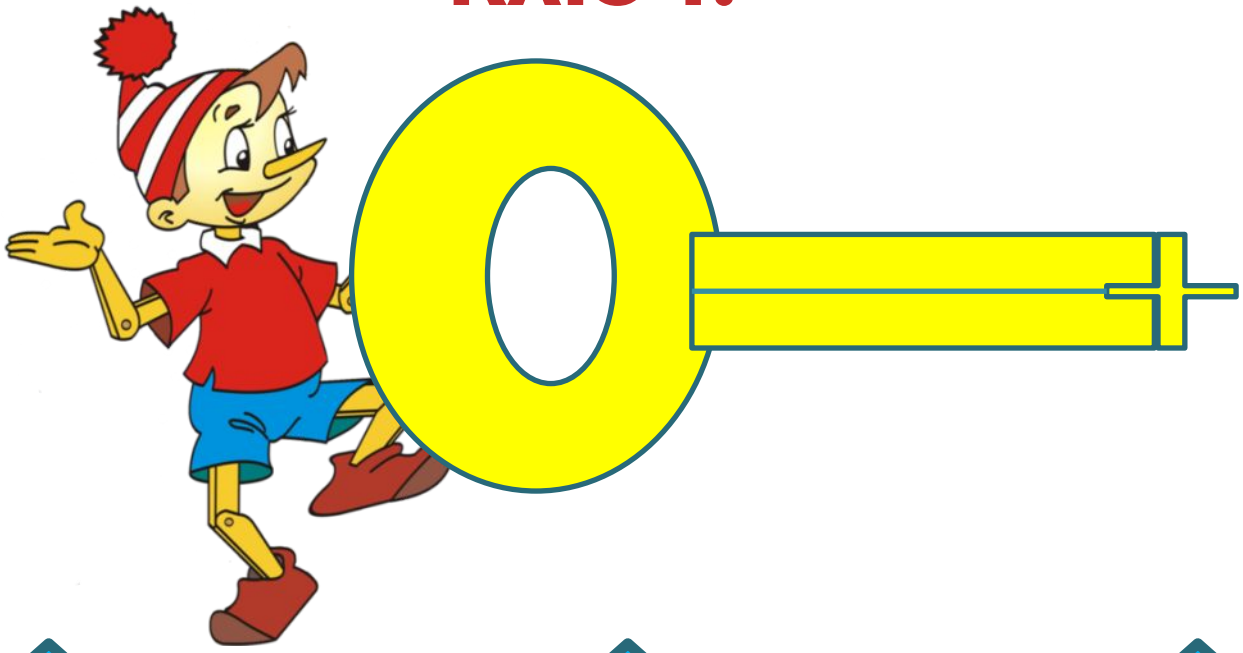

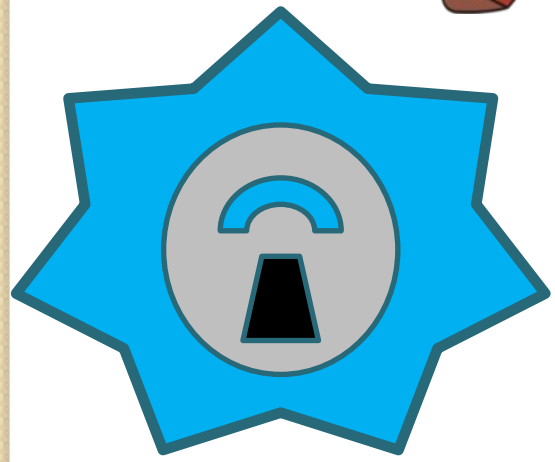

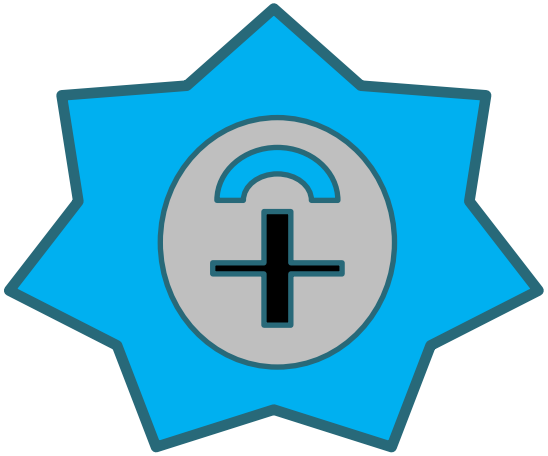

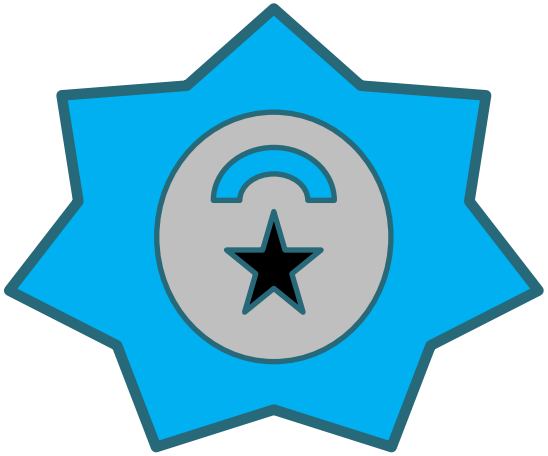

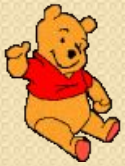

Каких фигур меньше?

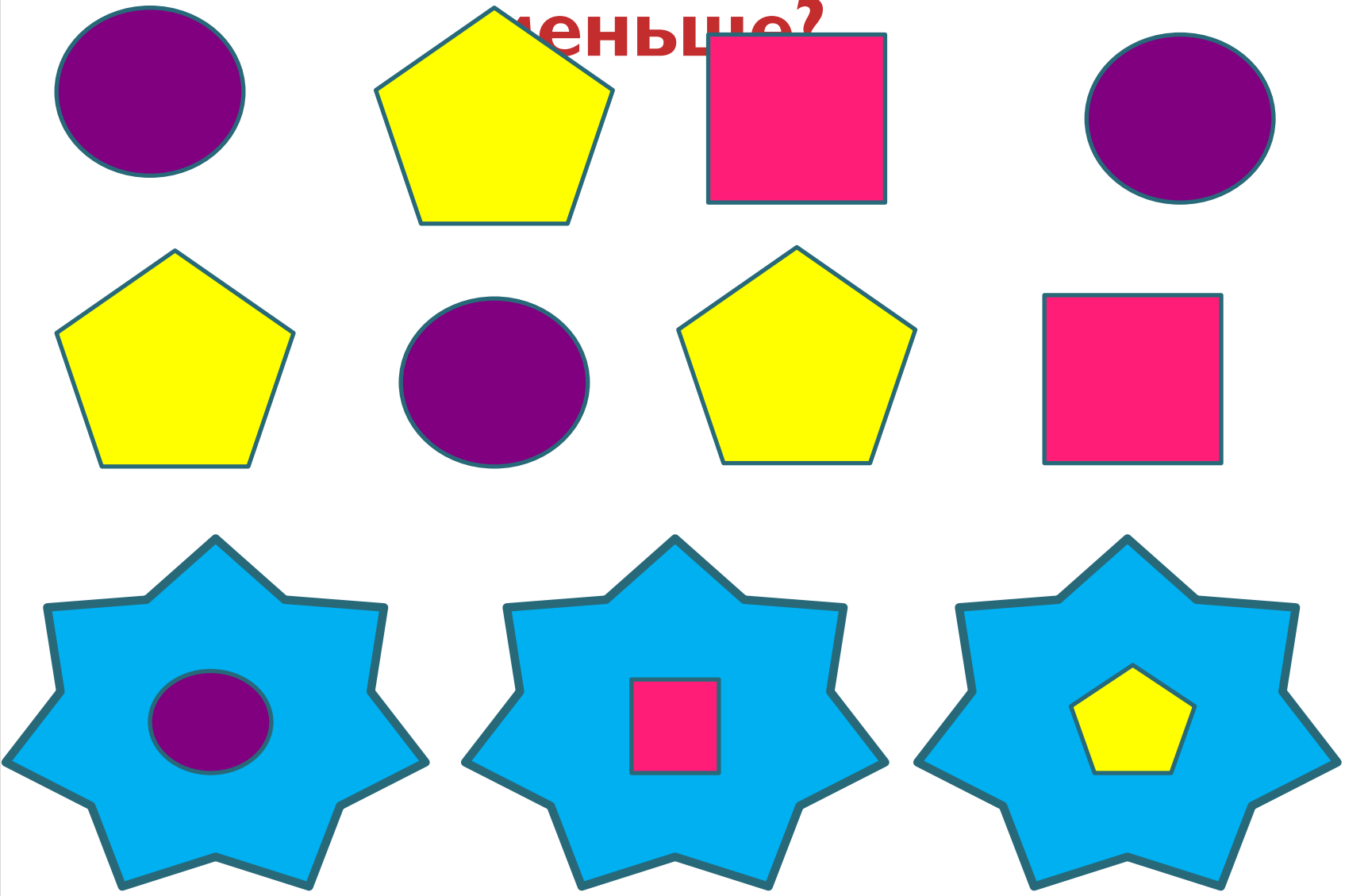

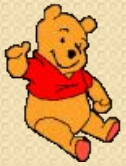

Сколько яблок растет на

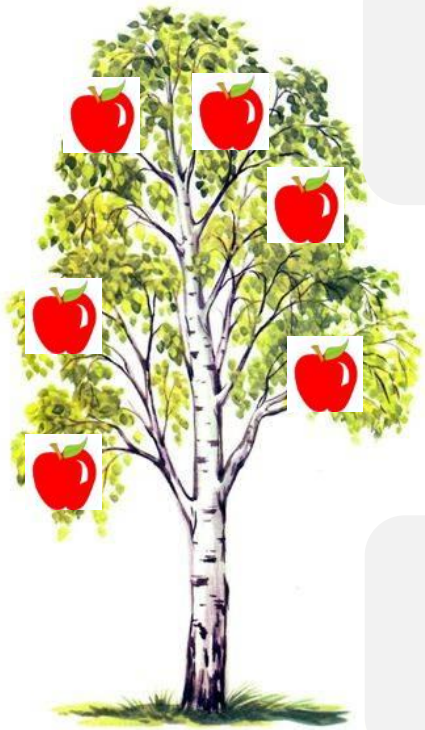

6

5

0

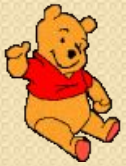

Какая веревка самая длинная?

1

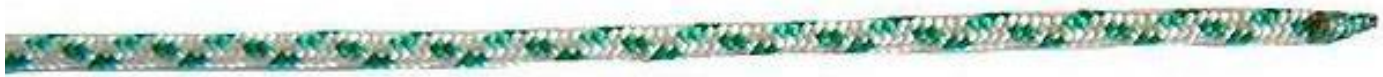

2

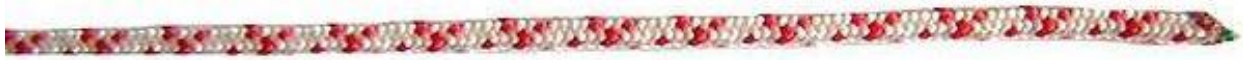

3

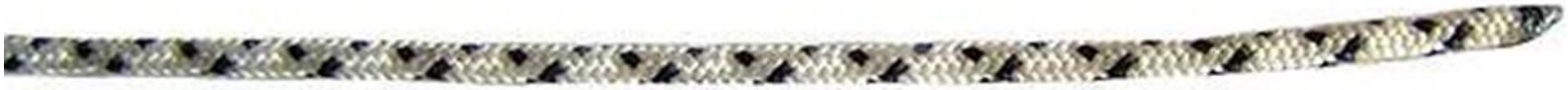

2

3

1

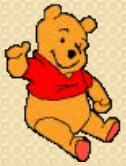

Какой знак надо поставить?

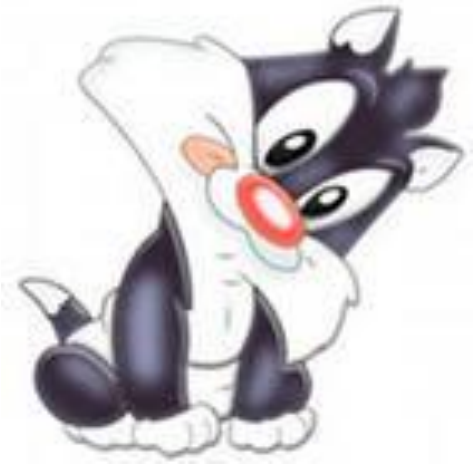

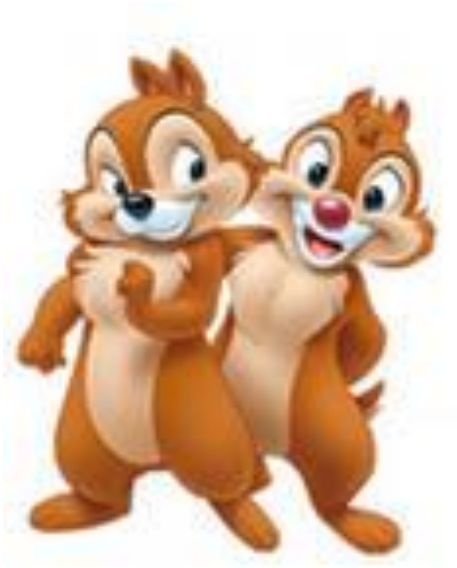

>

<

=

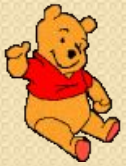

Какой знак надо поставить?

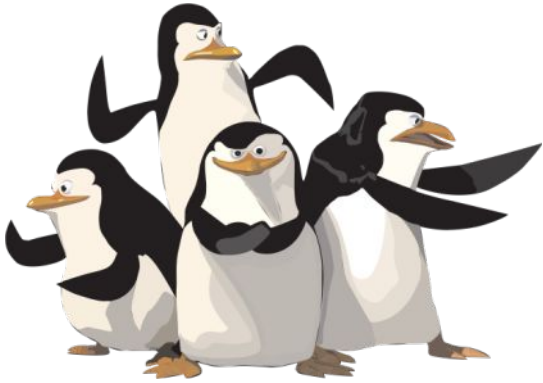

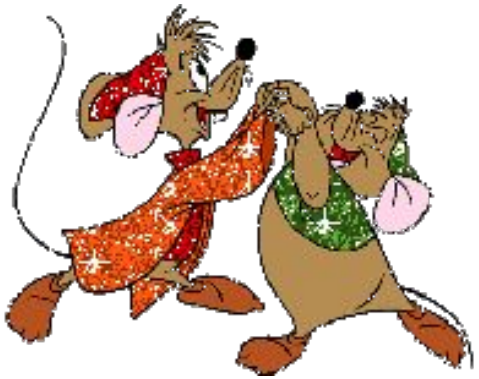

>

=

<

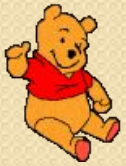

Какой знак надо поставить?

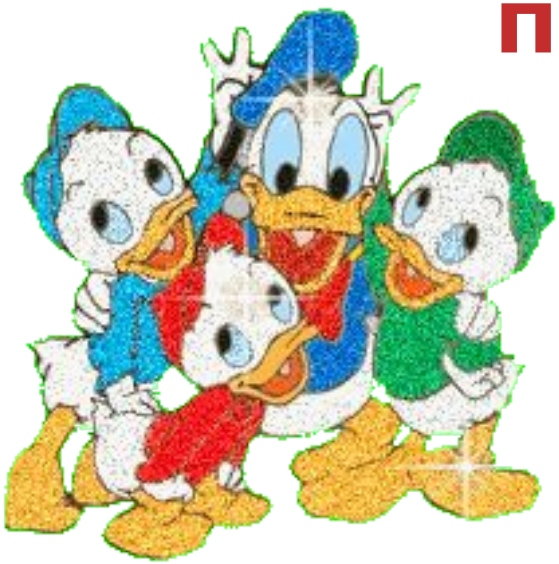

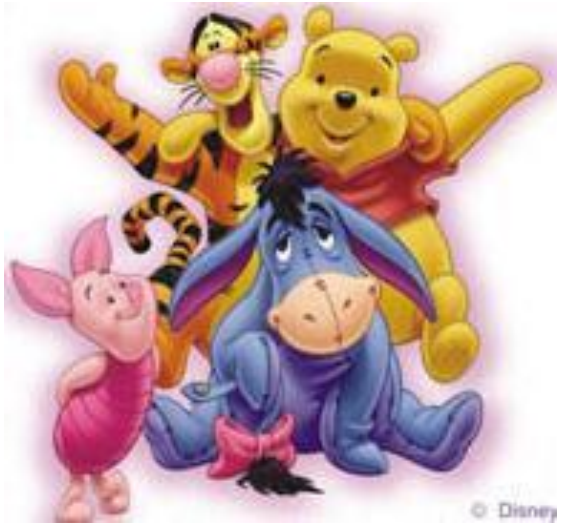

=

>

<

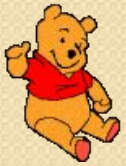

Чья тетрадь?

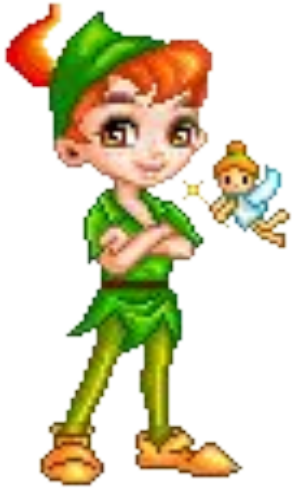

3	+	2	=	

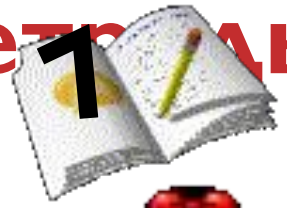

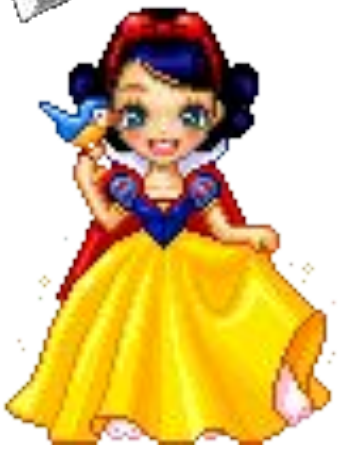

4	+	3	=	

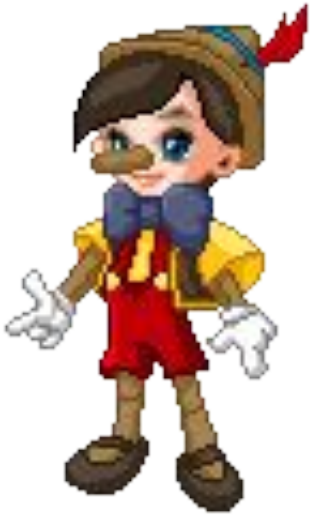

2	+	2	=	

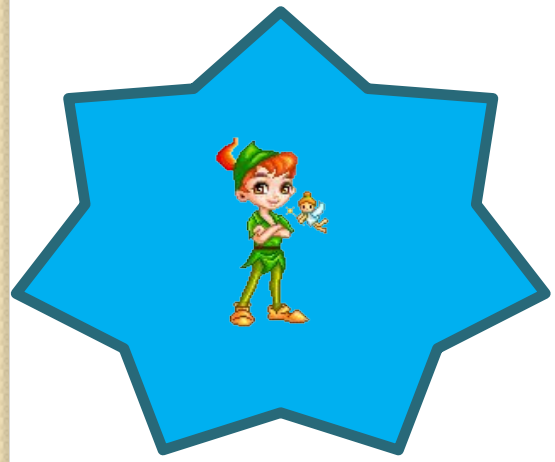

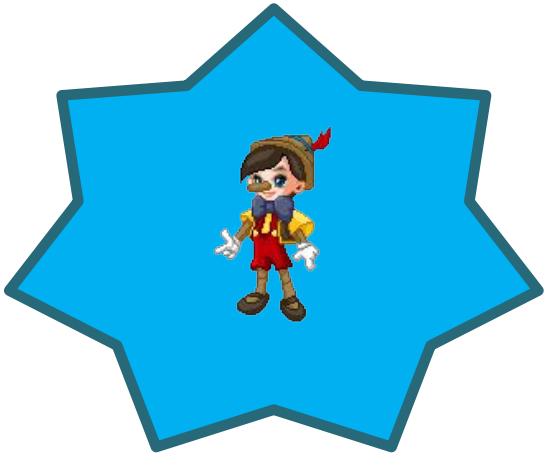

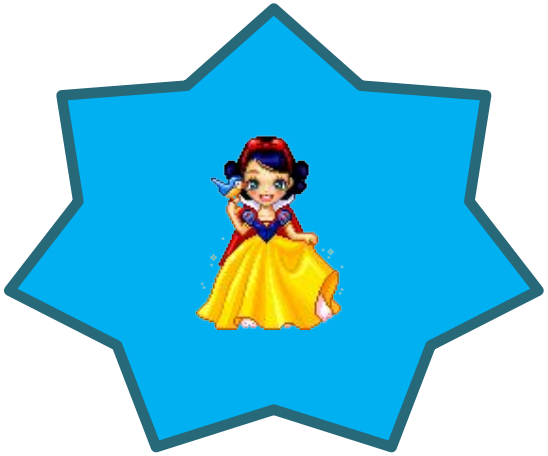

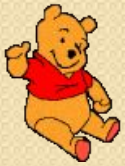

Чья ма 5 ка?

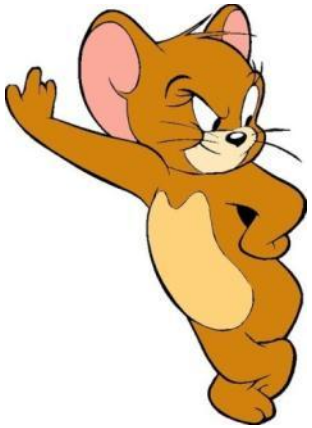

6	-	4	=	

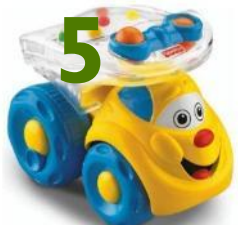

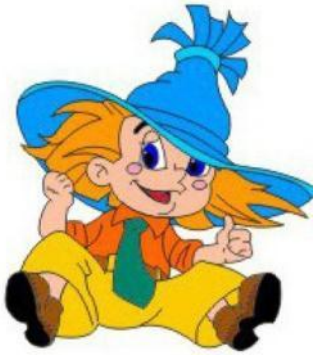

9	-	2	=	

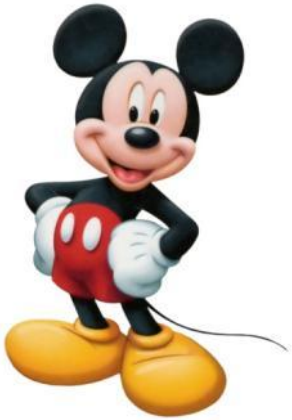

8	-	3	=	

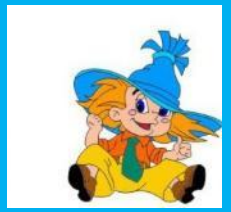

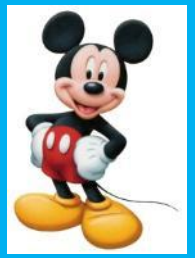

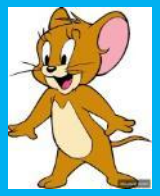

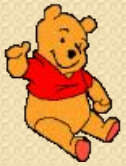

Кто быстрей доберётся до конфет?

1 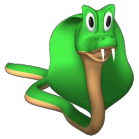

2 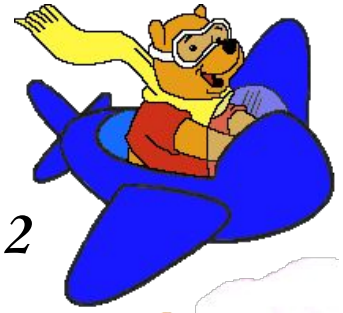

3 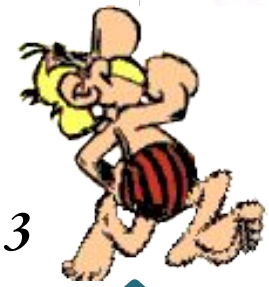

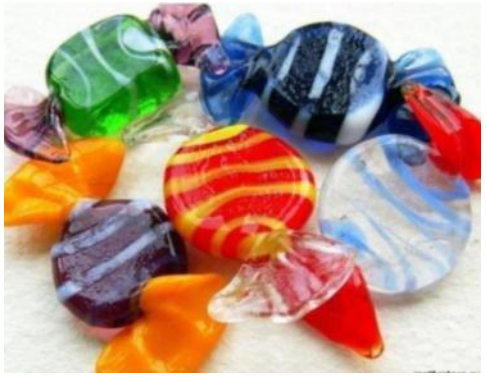

2

1

3

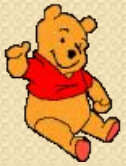

Кто быстрей доберётся до торта?

1

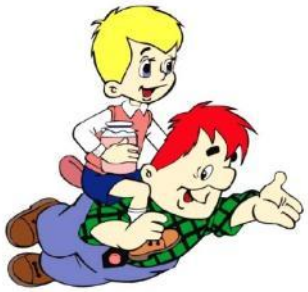

2

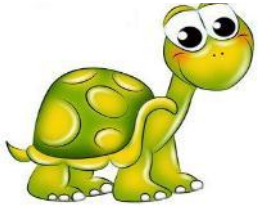

3

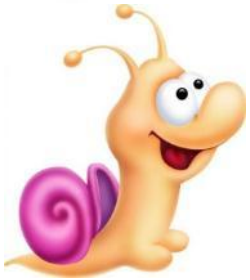

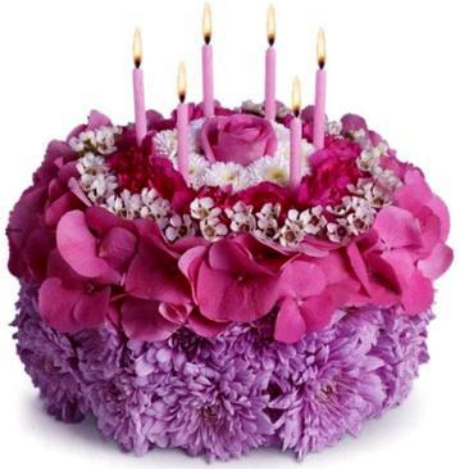

3

2

1

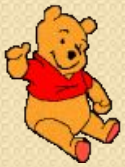

Сколько фигур не хватает?

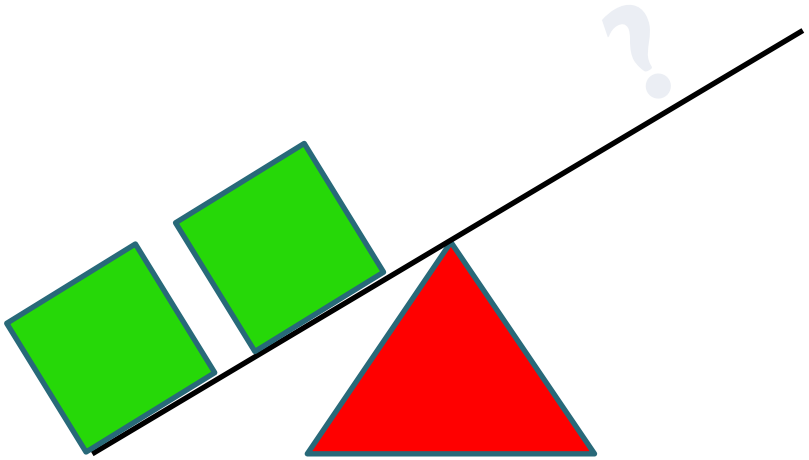

1

3

2

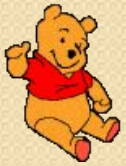

Сколько фигур не хватает?

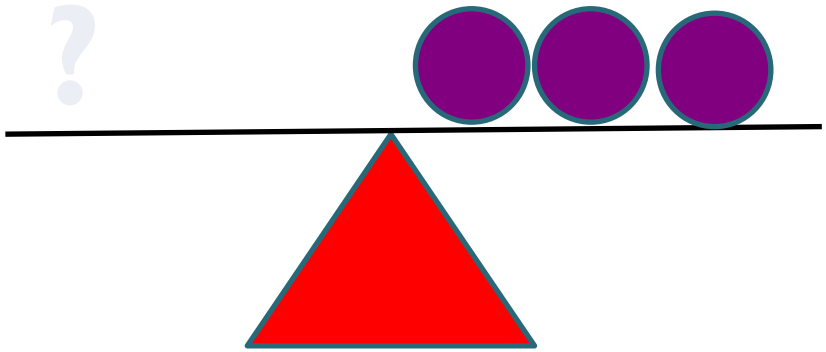

1

3

2

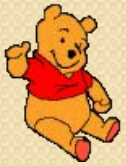

Сколько фигур не хватает?

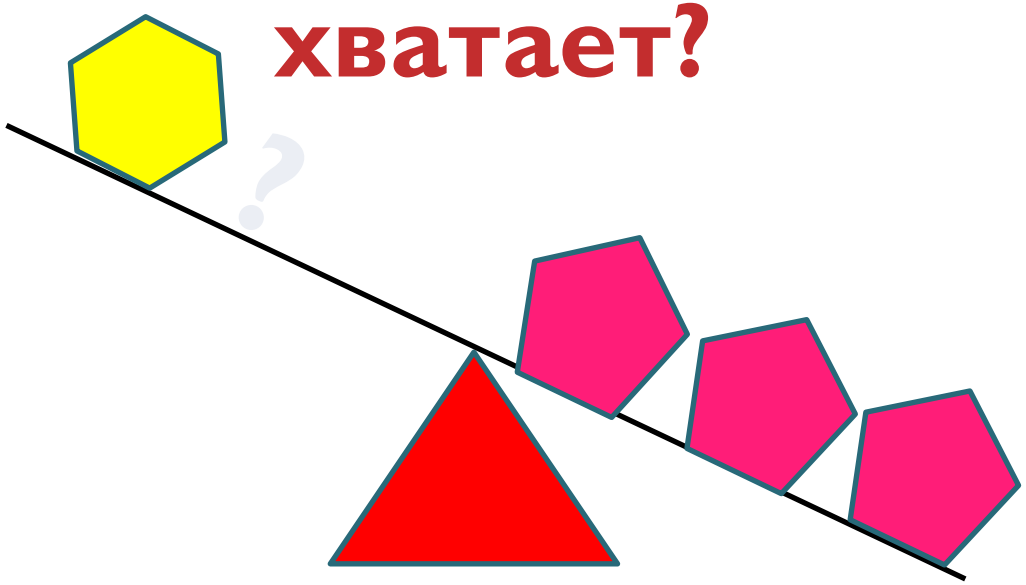

1

3

2

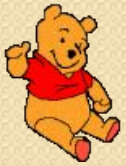

Помоги медвежонку найти пустую бочку.

На ней написано нечетное число.

Какое писа ?

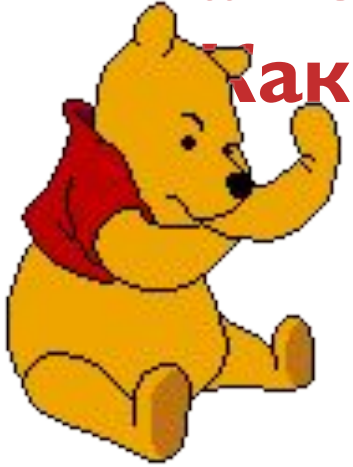

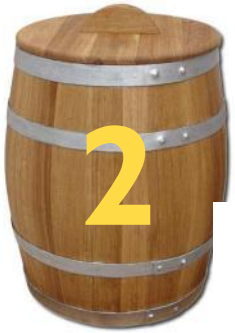

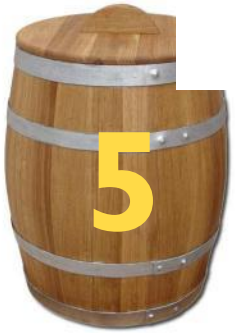

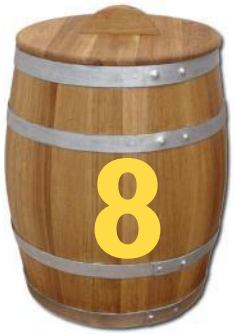

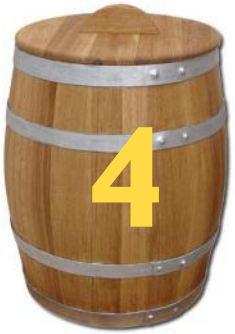

8

4

5

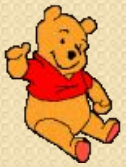

В какую розетку можно включить утюг?

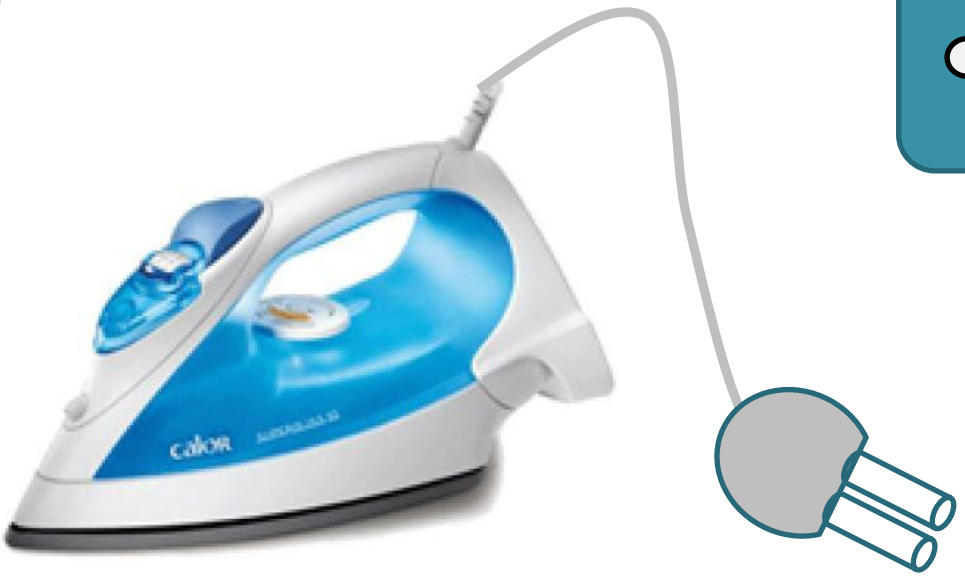

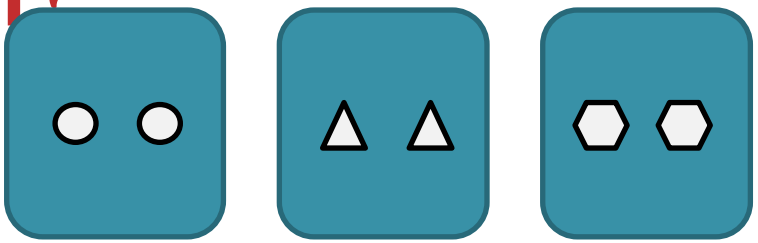

1 2 3

2 3 1

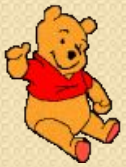

В каком углу сидит

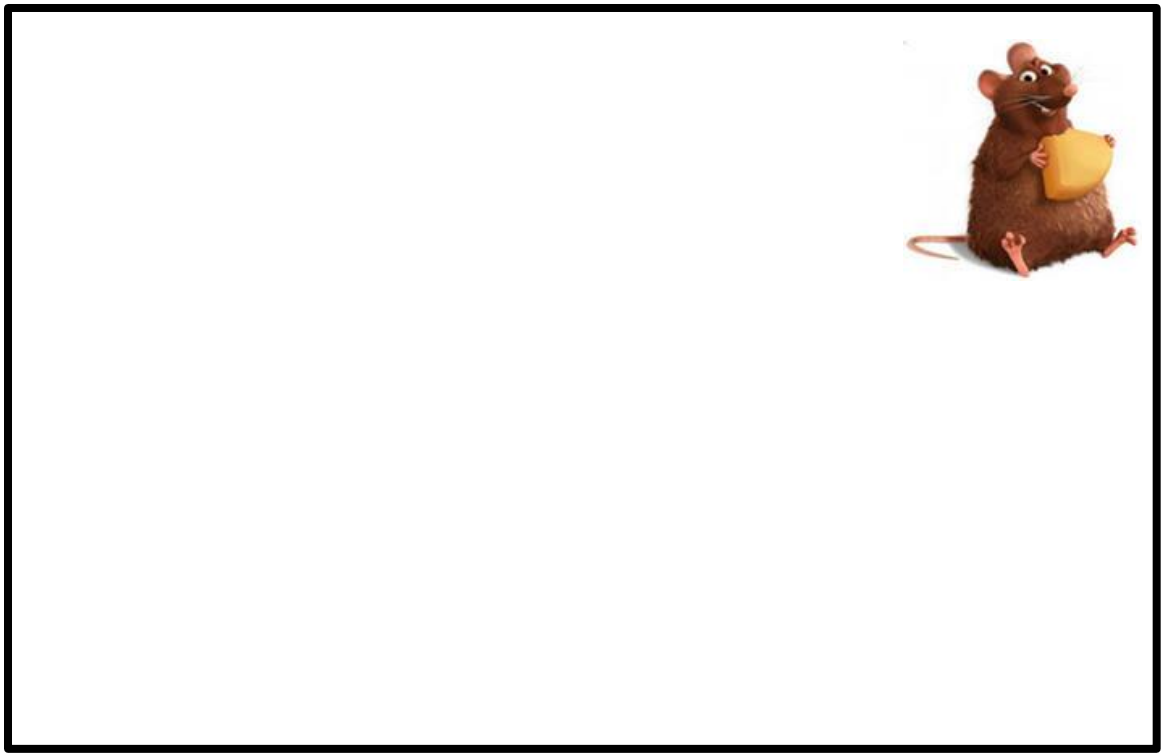

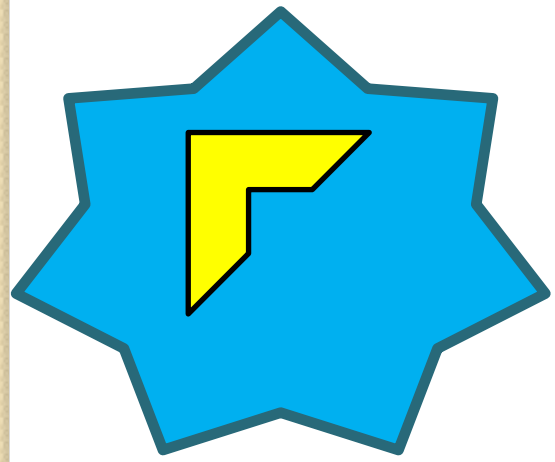

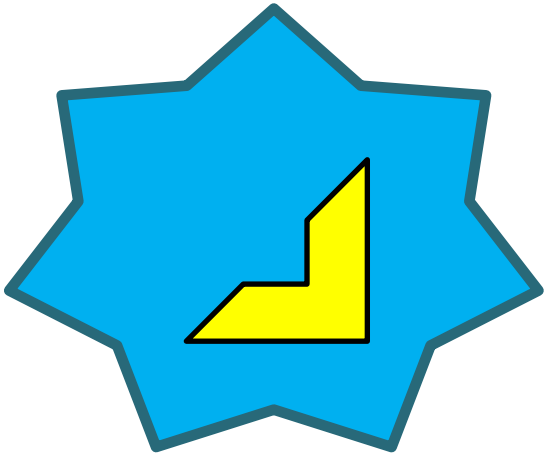

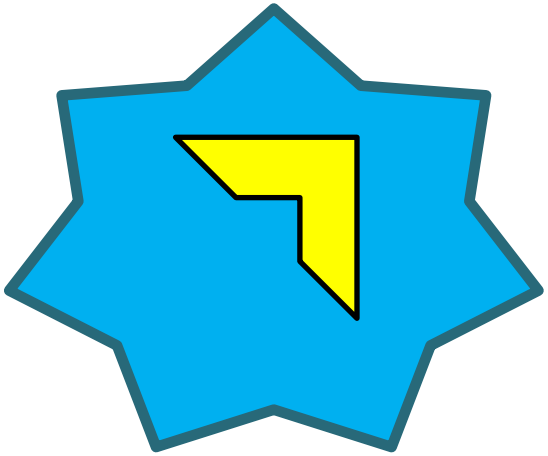

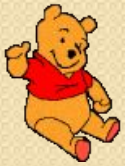

В каком углу сидит

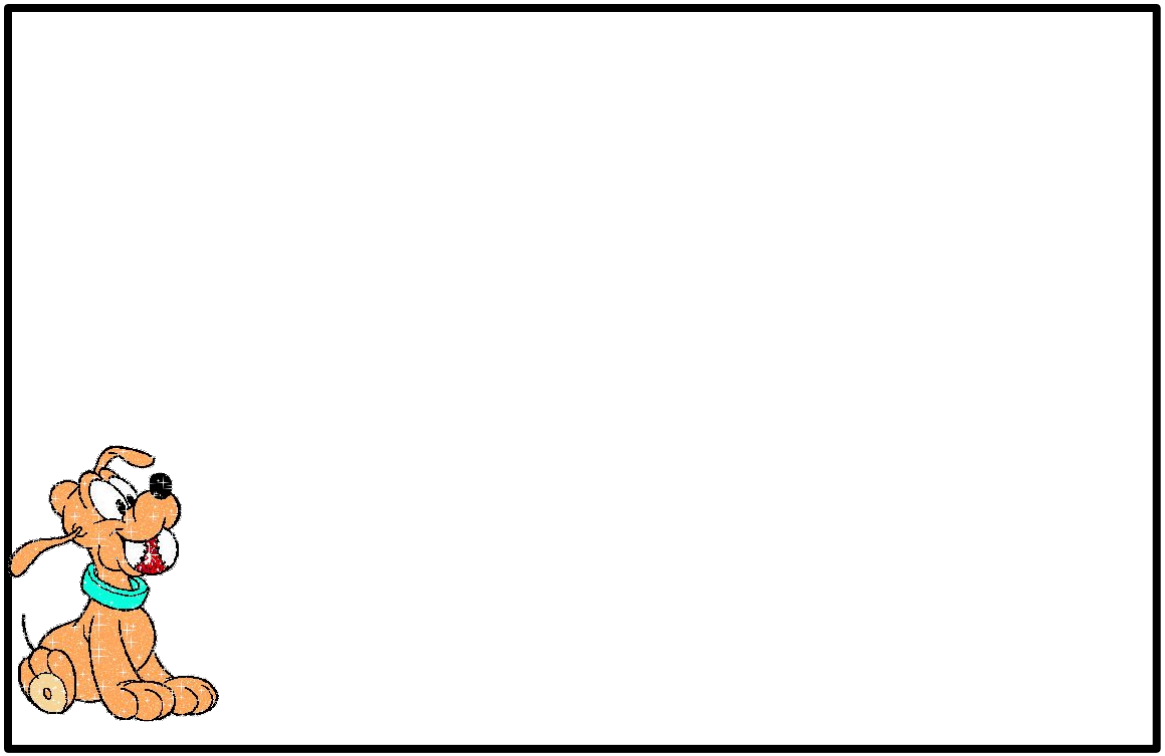

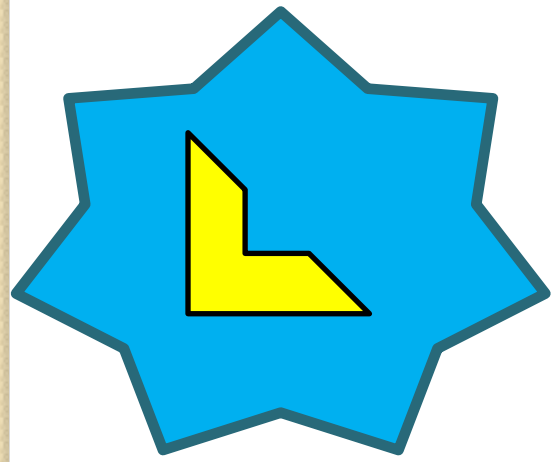

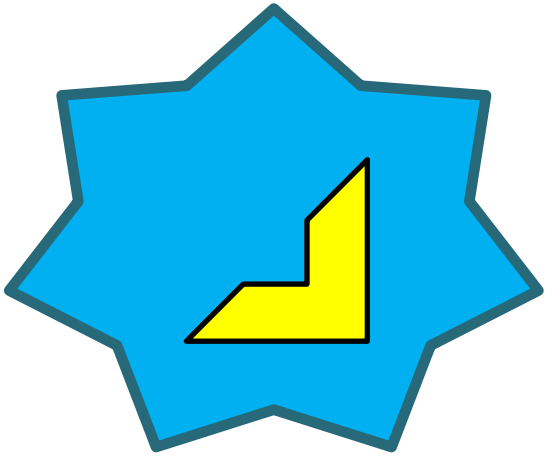

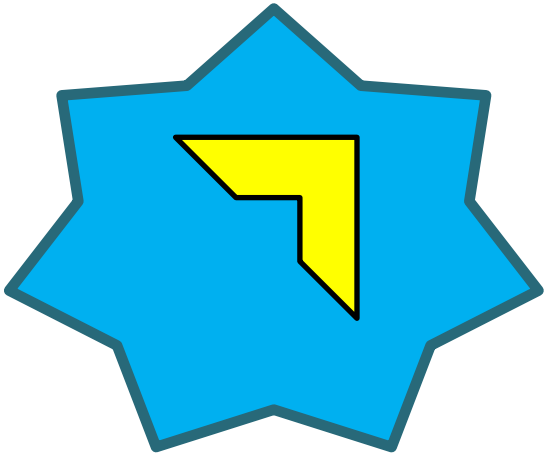

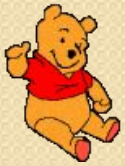

Какую рыбку словил ед

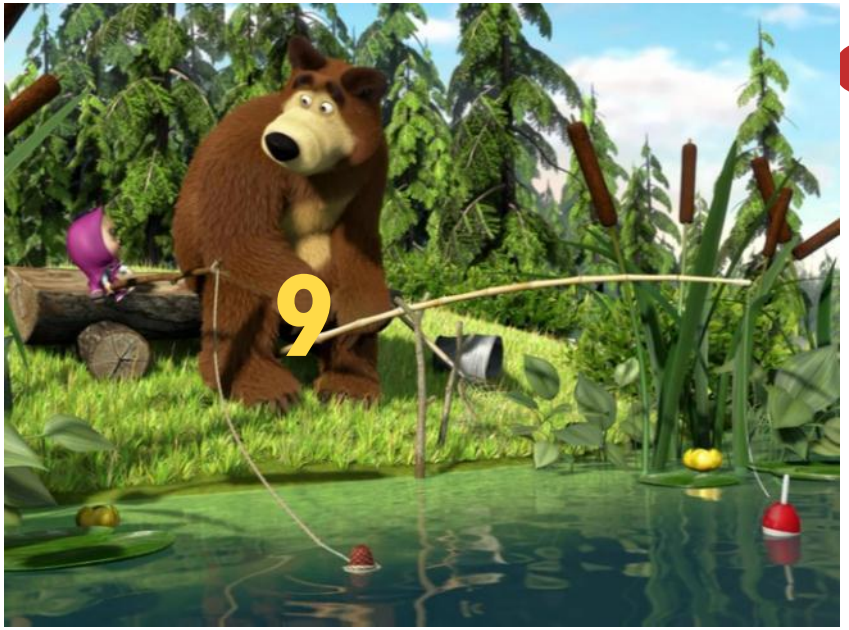

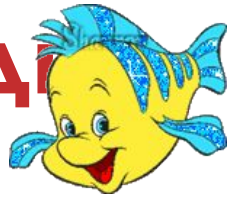

6	-	1	=	

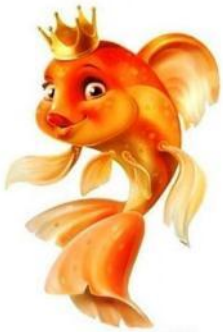

5	+	4	=	

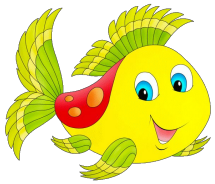

8	+	2	=	

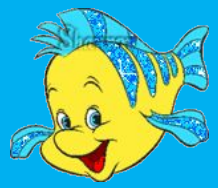

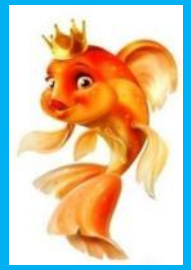

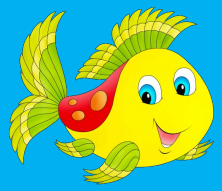

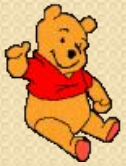

МОЛОДЕЦ!

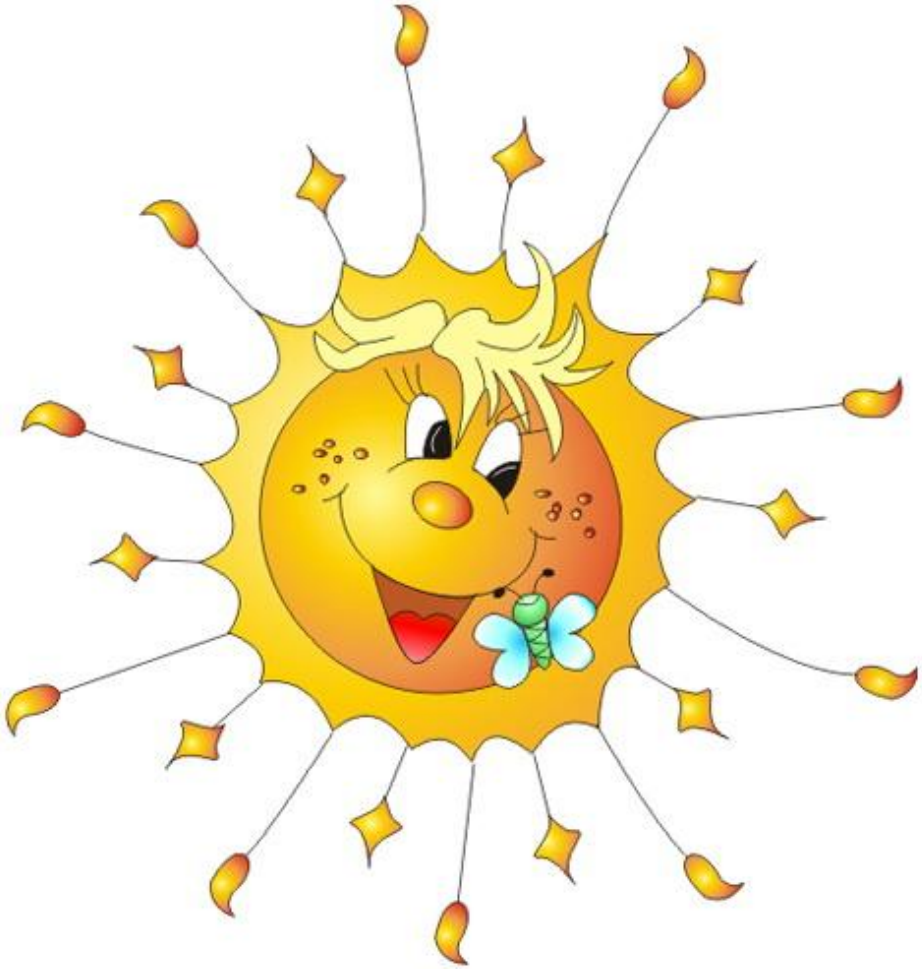

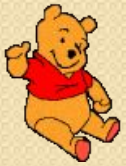