Мәктәпкә әзерлек  төркеме  өчен

# УЕННАР

Төзеде:Әхтәмова  А.А.

*Саннарны тәртип саны буенча урнаштыр*

9 2

5 7

6 1

3 4

8

Буш урынга нинди сан куярга кирәк?

1 2 3 4 5 . 7 8 9

# Нинди геометрик фигура артык?

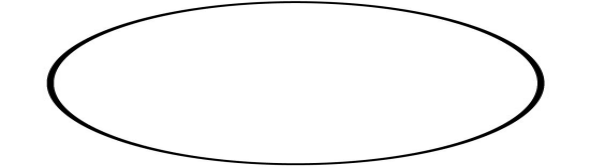

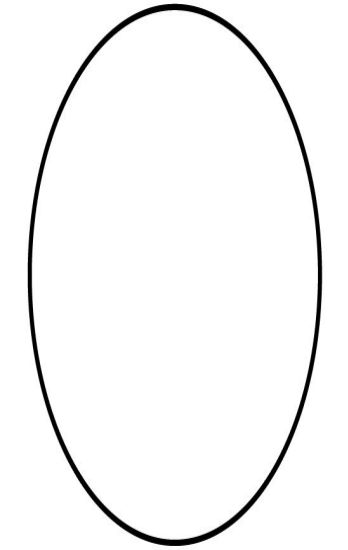

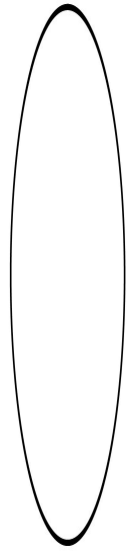

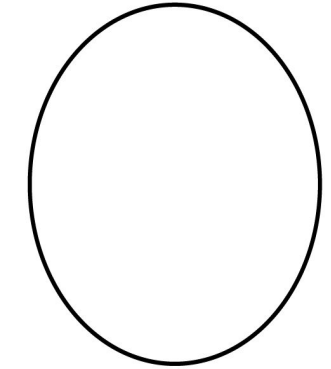

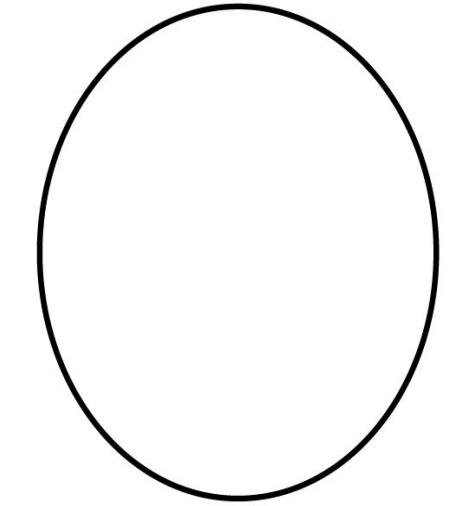

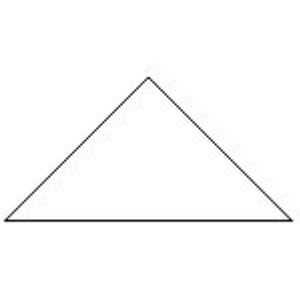

# Нинди фигуралар төшеп калган?

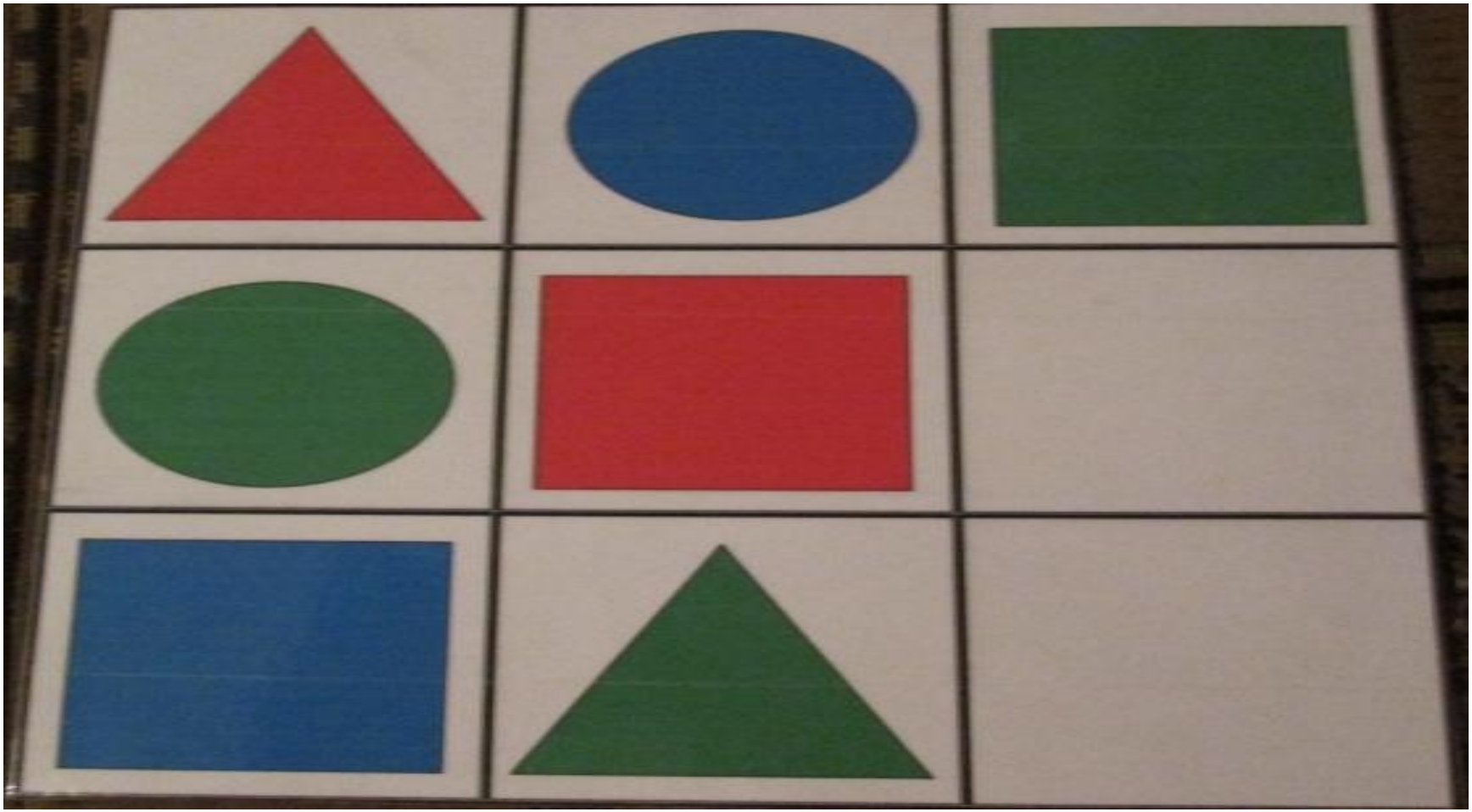

# Ике бертөрле тасманы тап

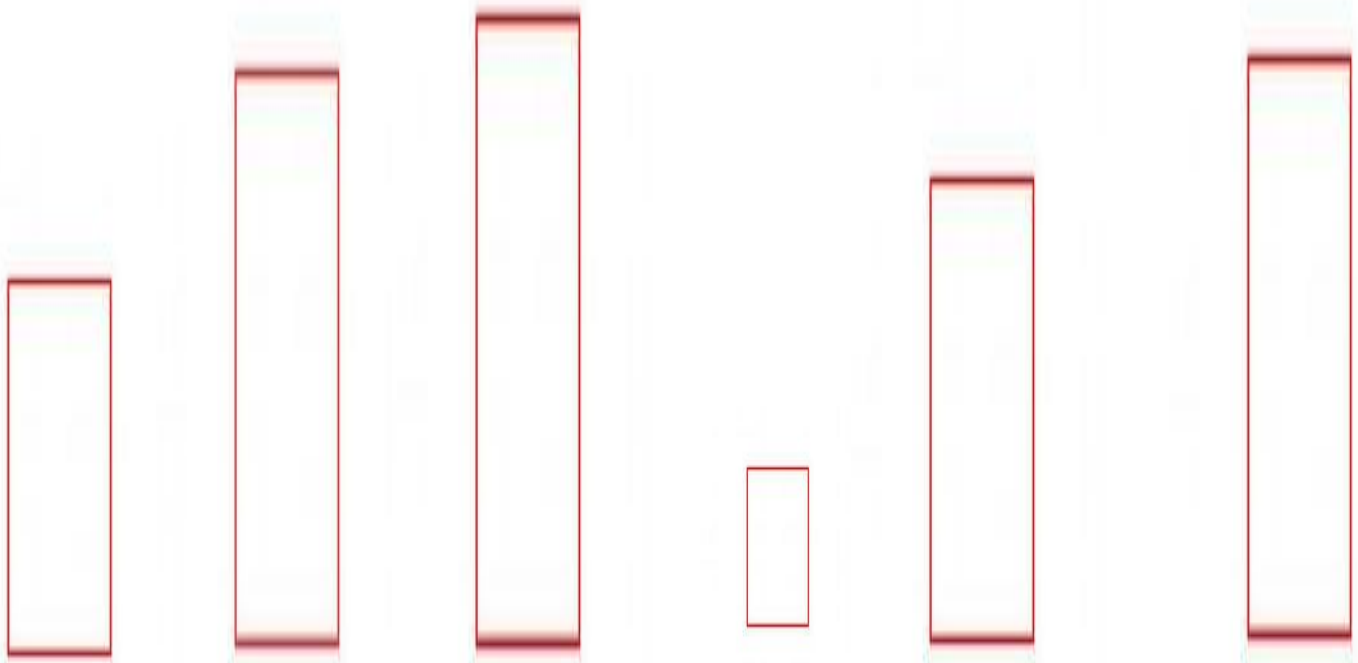

# Кайсы тасма озынрак?

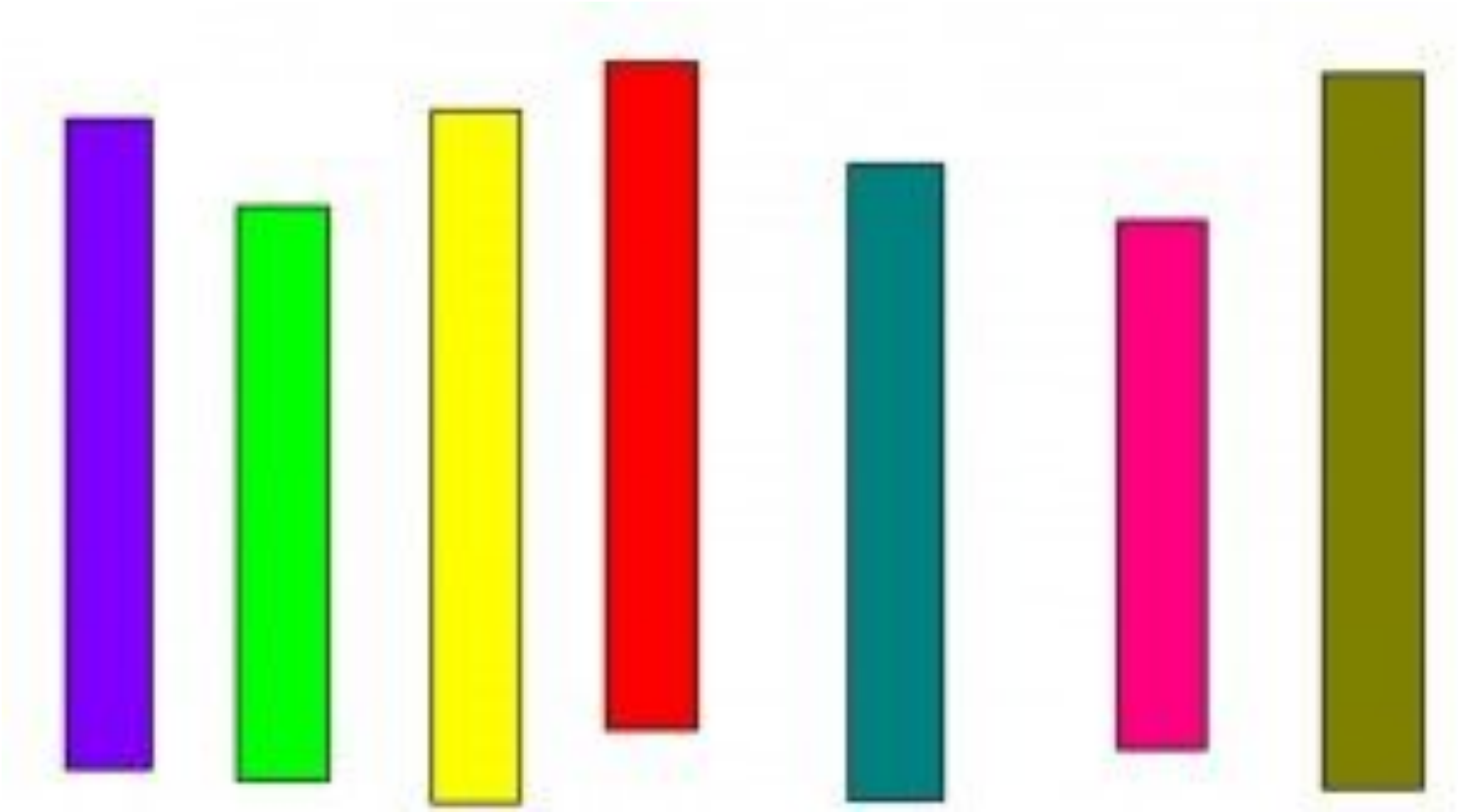

# Кайсы тасма кыскарак?

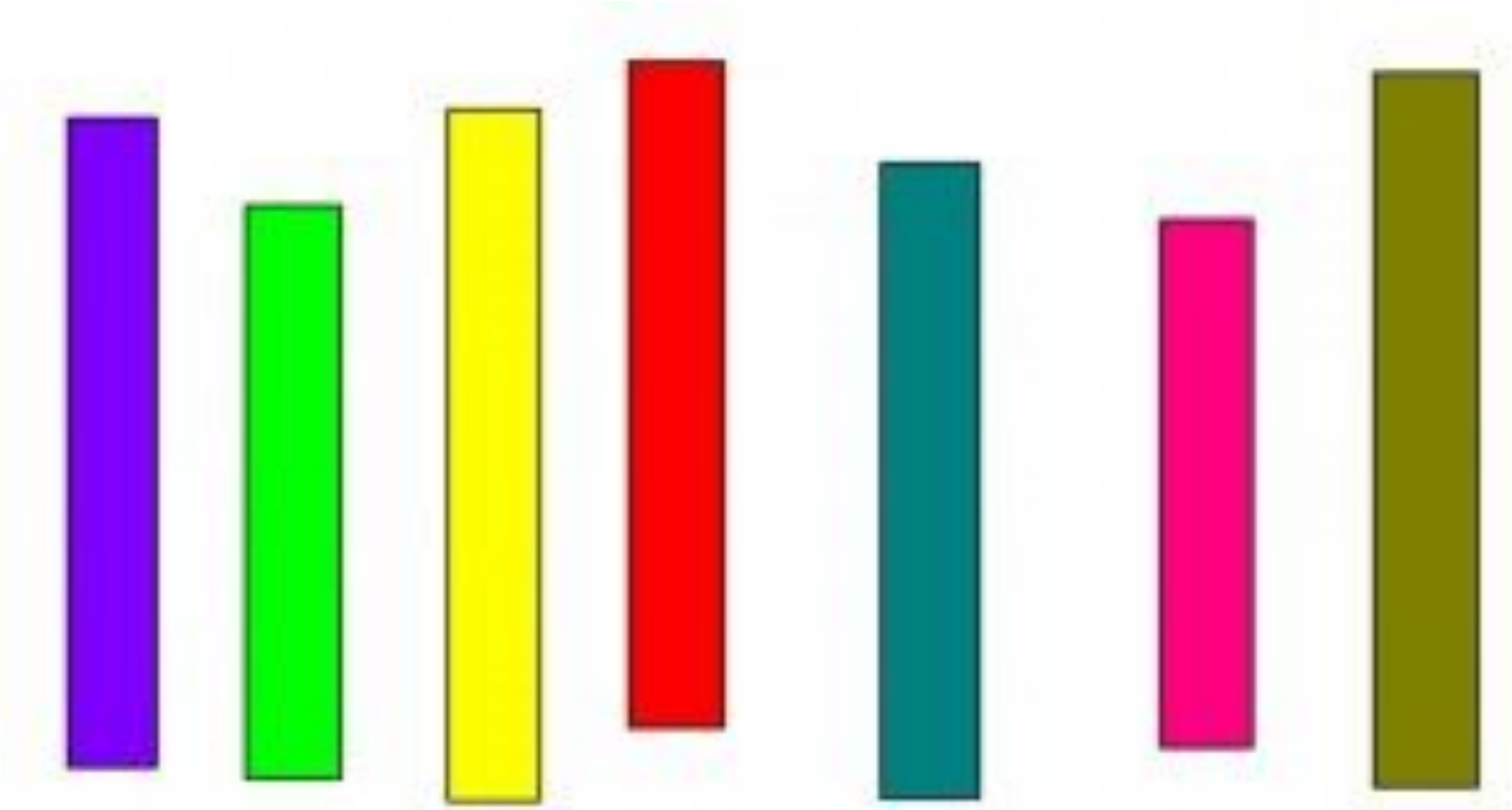

# 6 санының күршеләрен тап

1 3

4 7

10 9

2

5

8

# Бу рәсемдә ничә өчпочмак күрәсең?

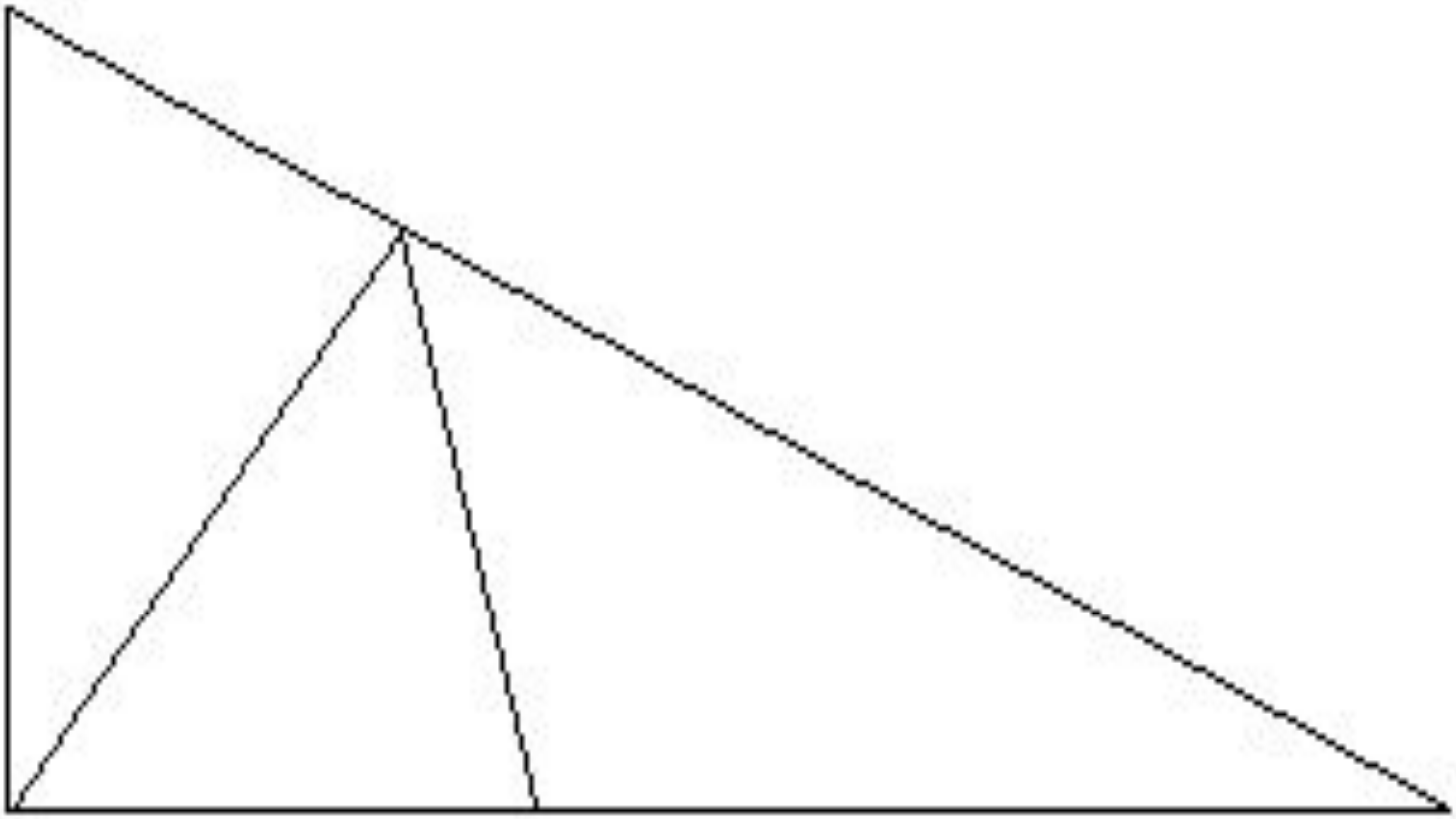

# Ике бертөрле фигура тап

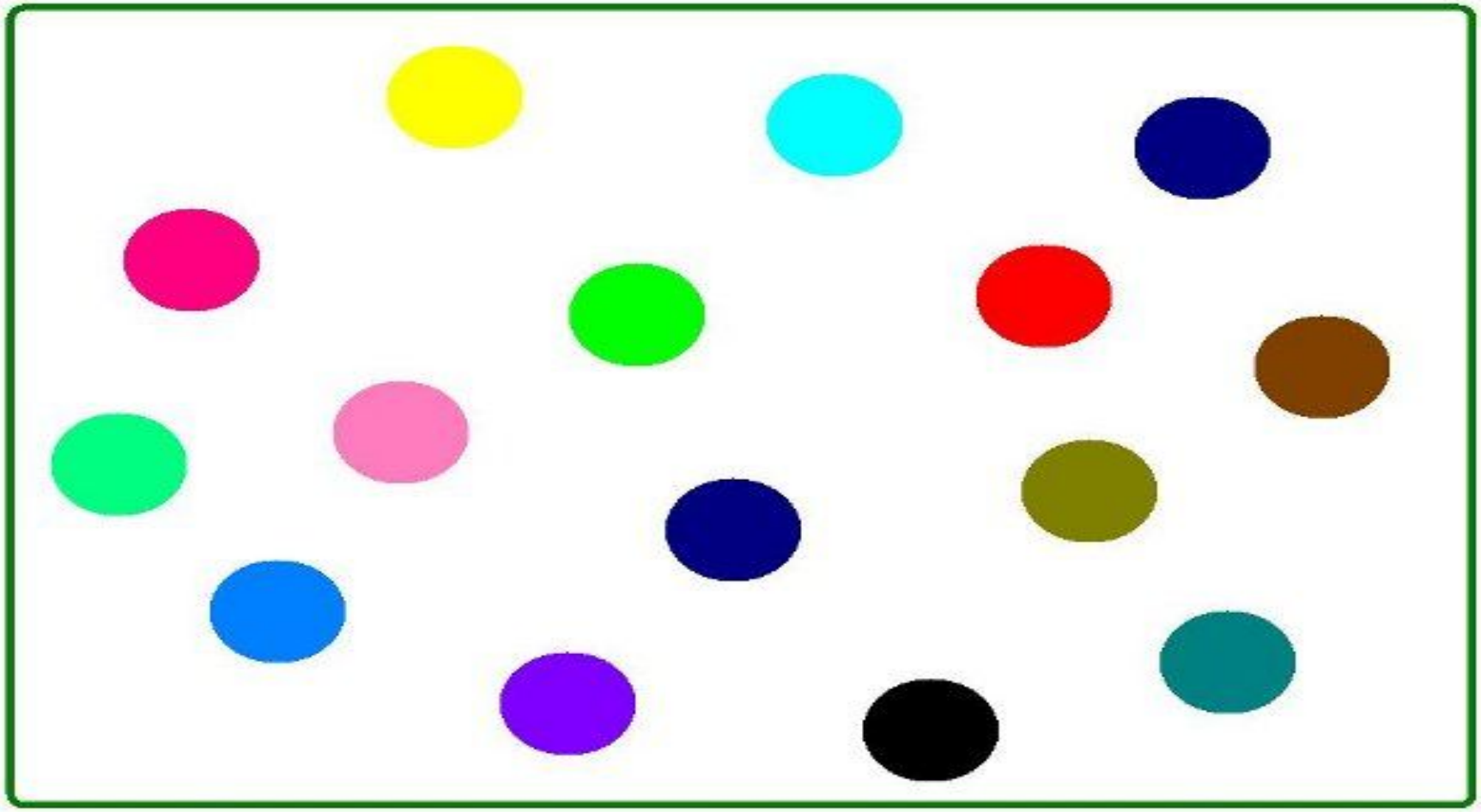

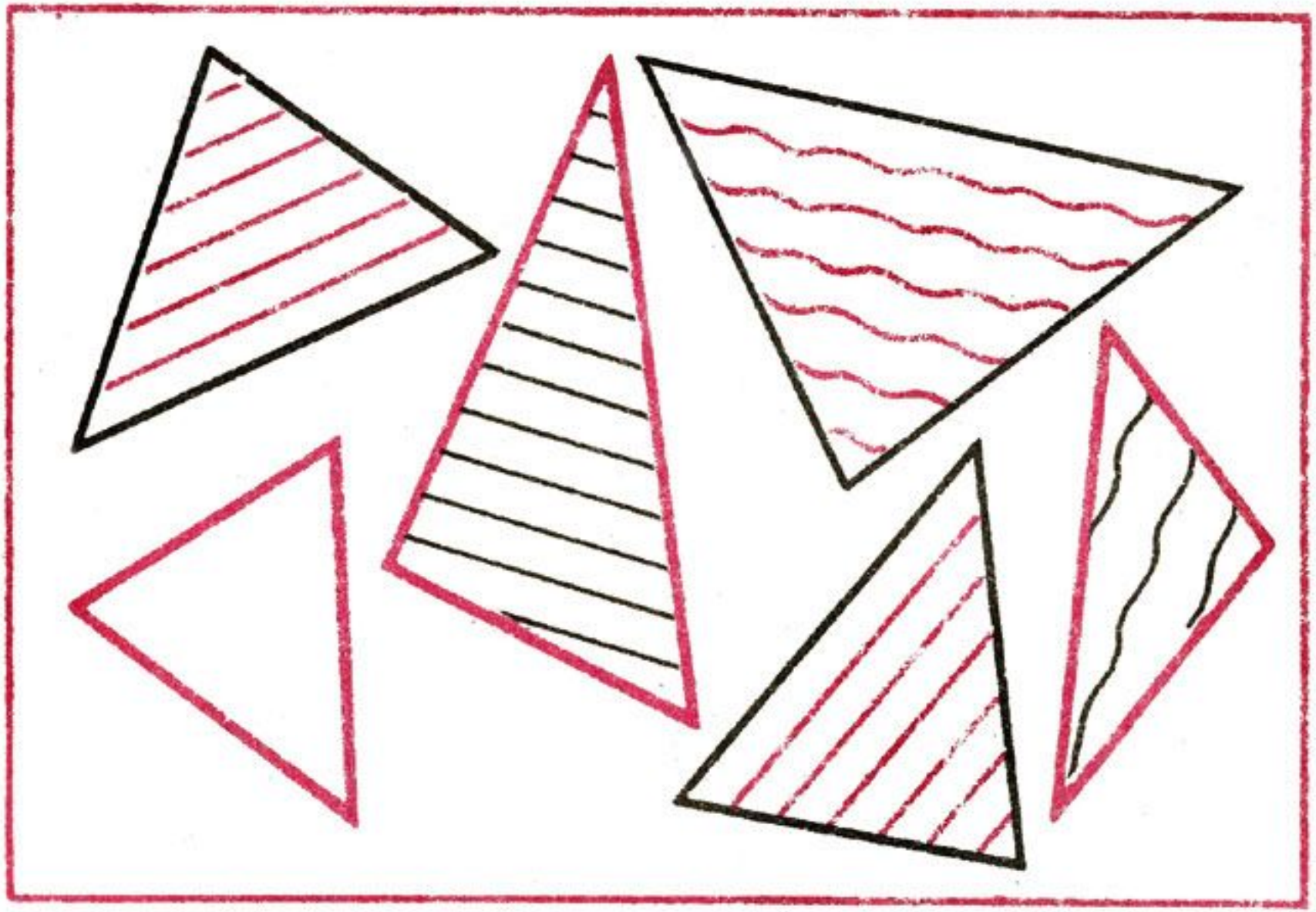

# Курчакның уң ягындагы уенчыкны ата

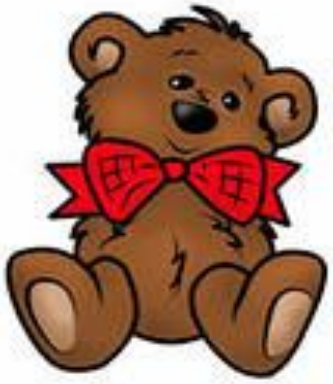

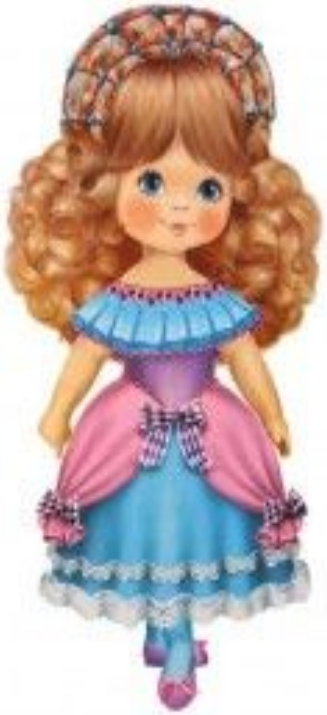

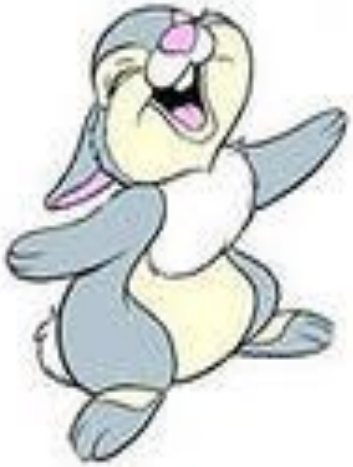

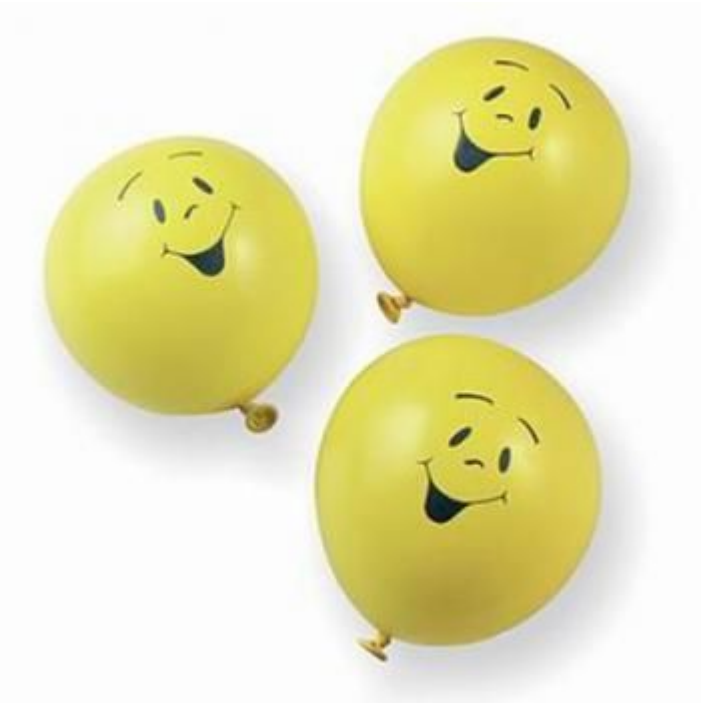

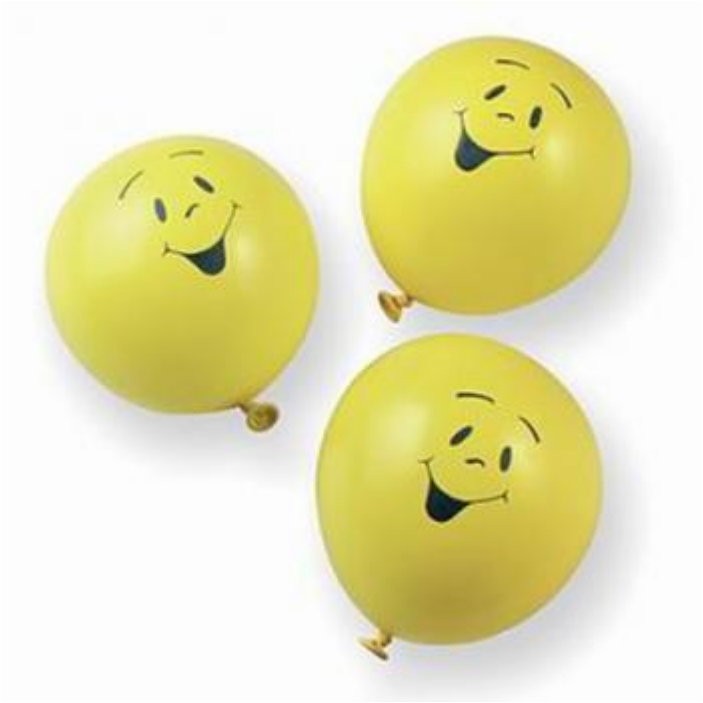

3 шар бар иде, тагын өч шар бирделәр. Барысы ничә шар булды?

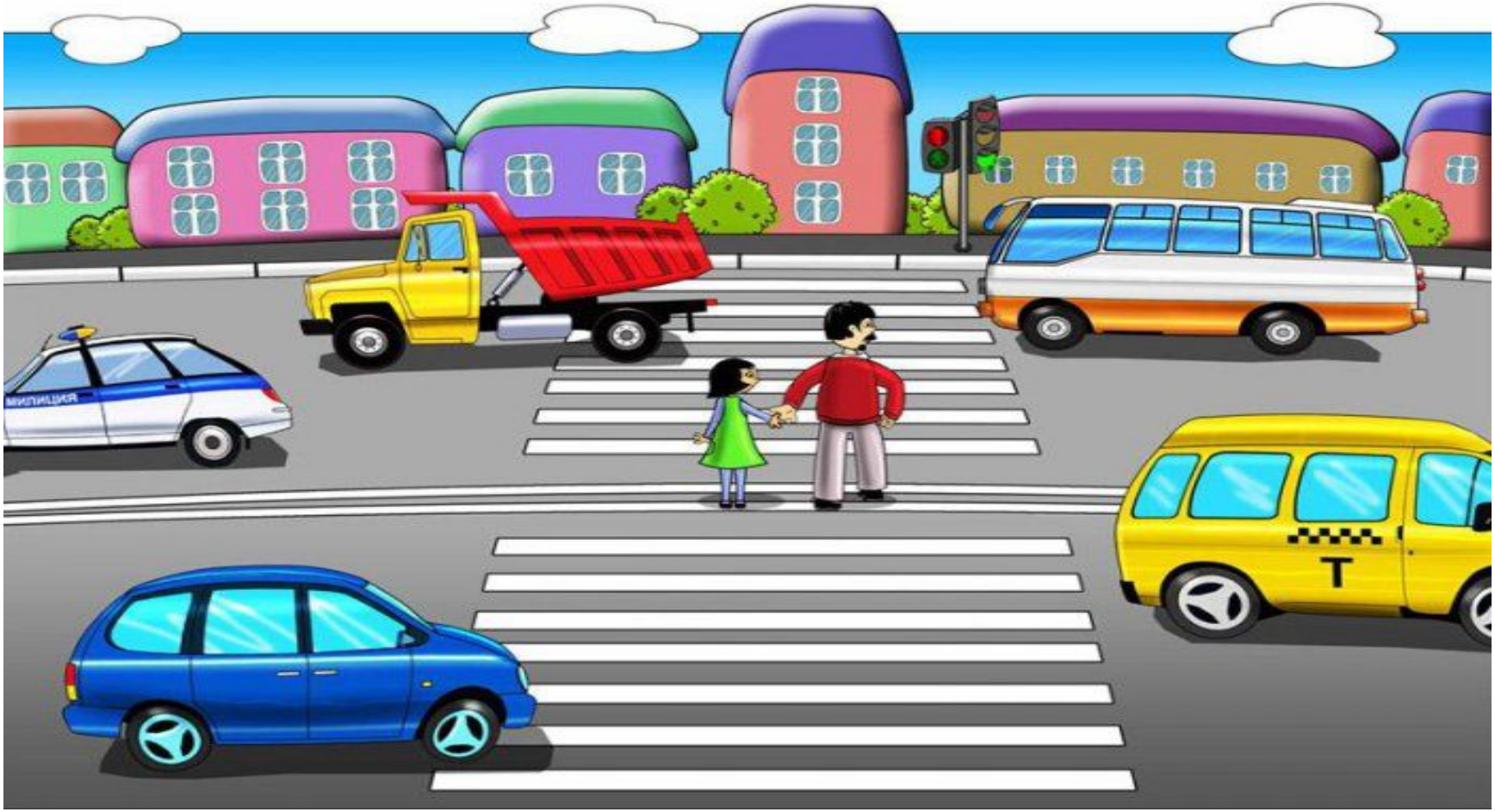

Минем уң ягымда ике машина, ә сул ягымда өч машина. Барысы ничә машина?

# Урындыкның сул ягында ничә песи бар?

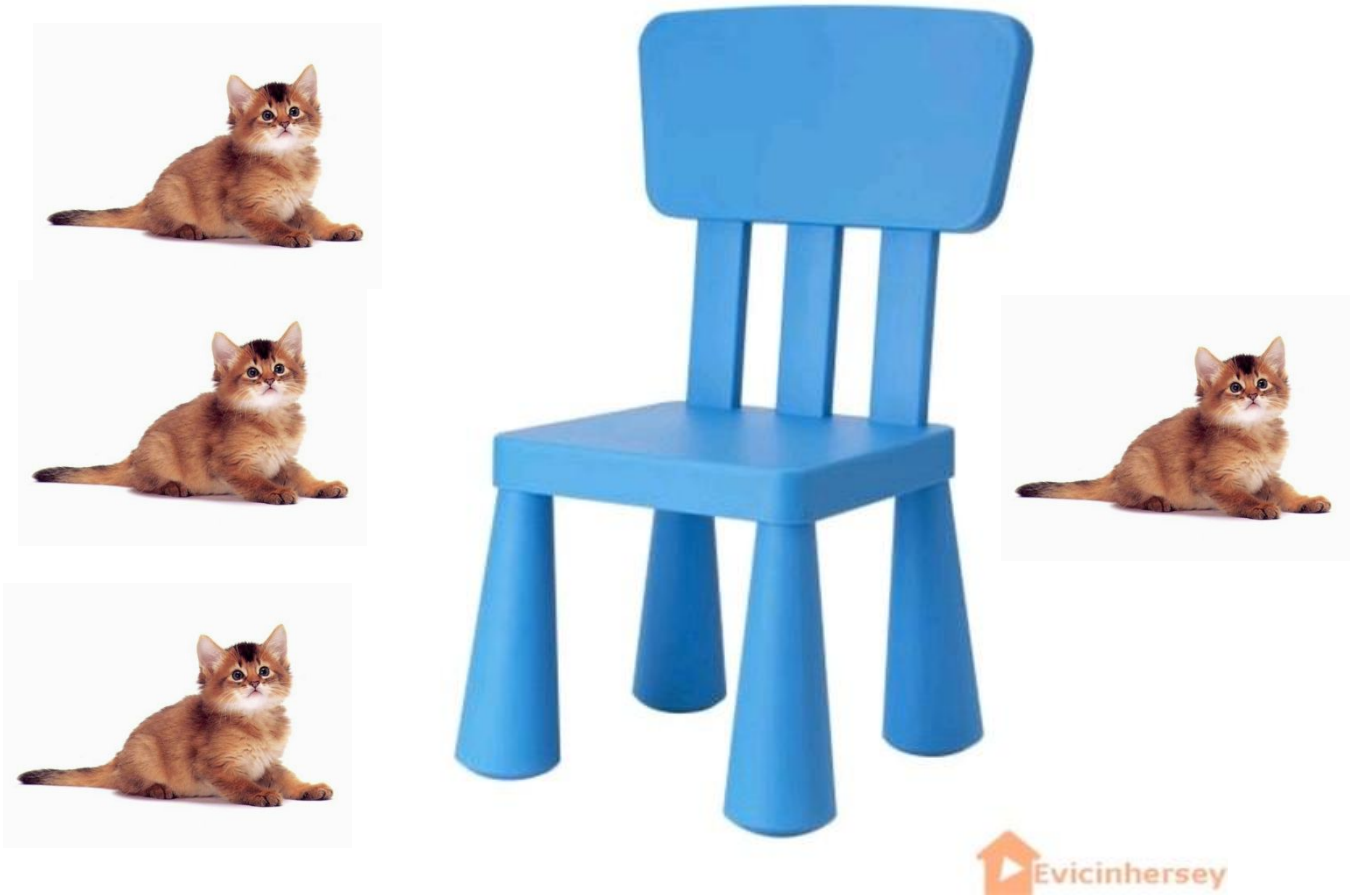

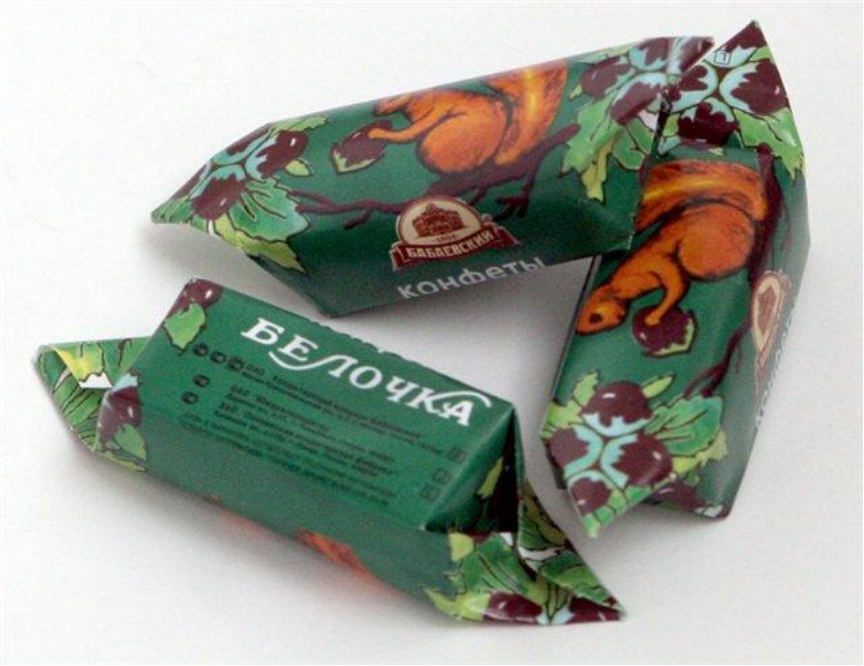

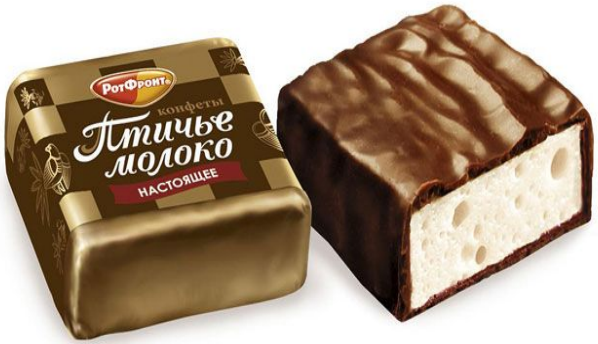

Маратның 3 конфеты бар иде, аңа тагын 2 конфет бирделәр. Барысы ничә конфет булды?

# Кайсы агач  тәбәнәгрәк?

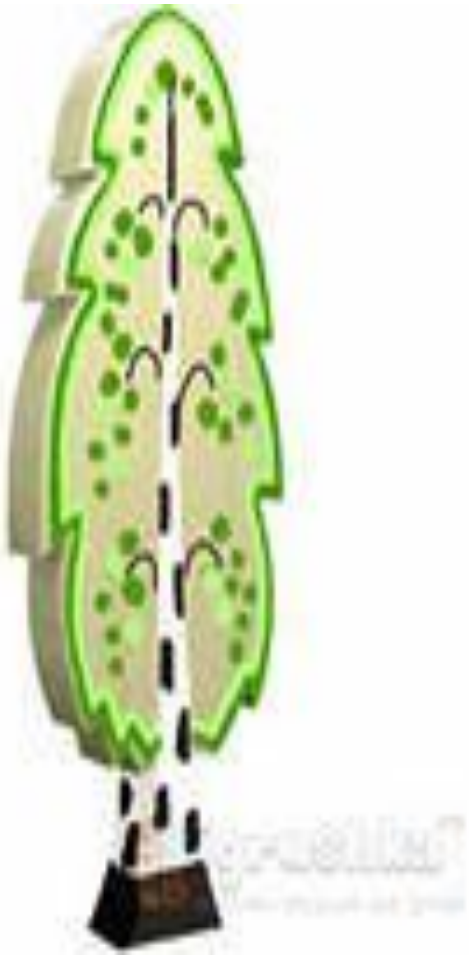

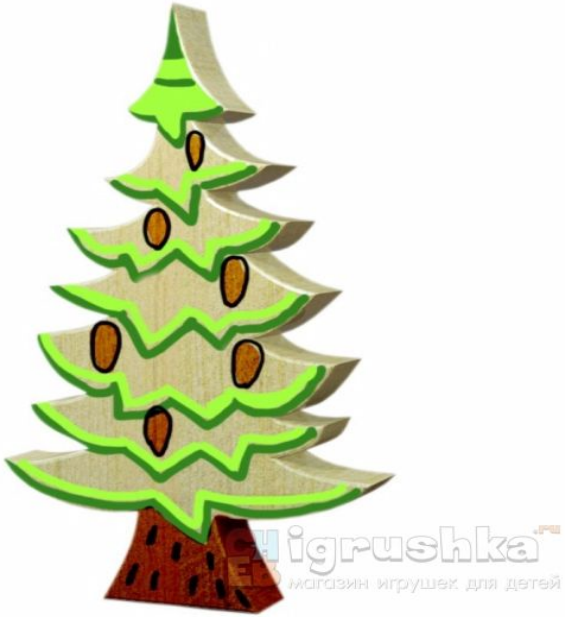