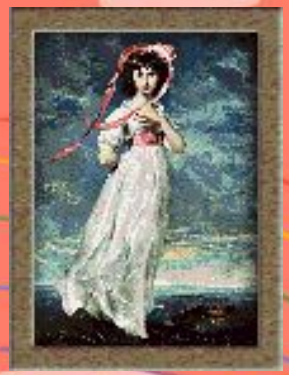

Математик Уеннар

(Тәрбияче Гомәрова Зөлфия Альбертовна)

Һәр төркемдә ничә предмет? Сана һәм яз.

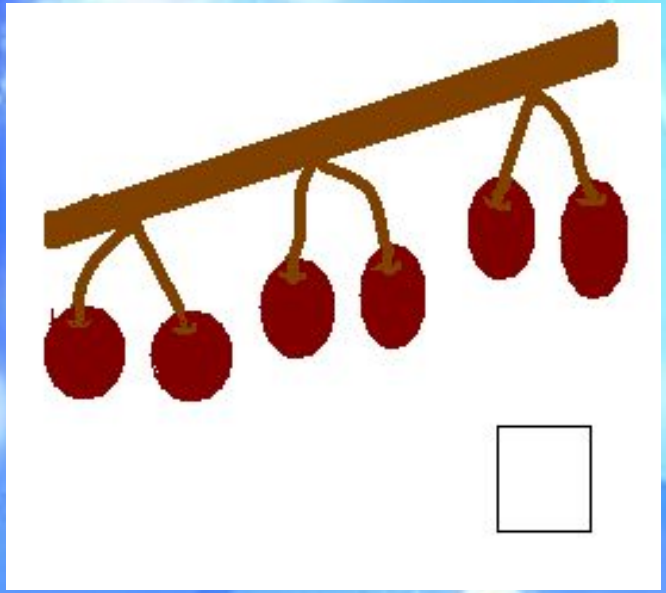

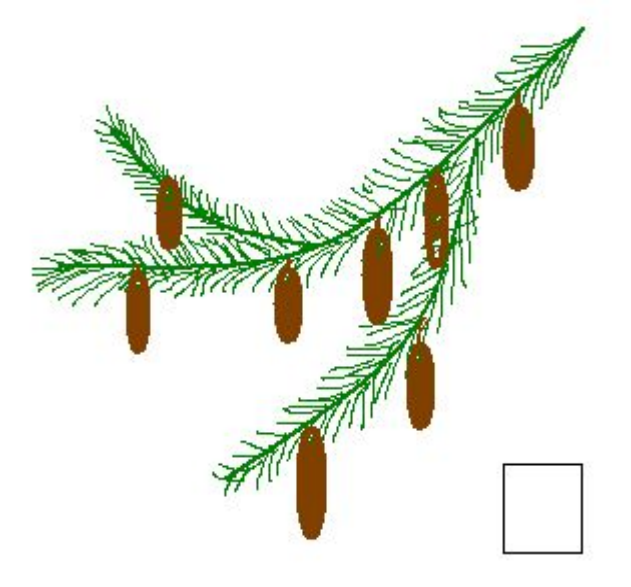

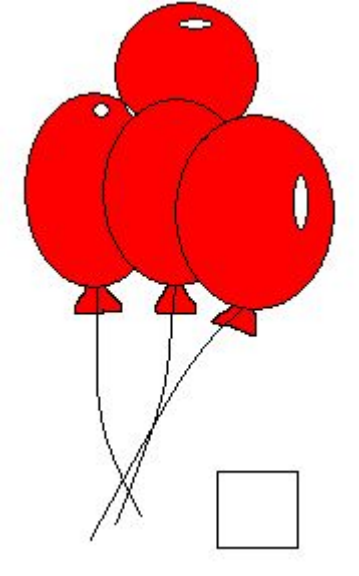

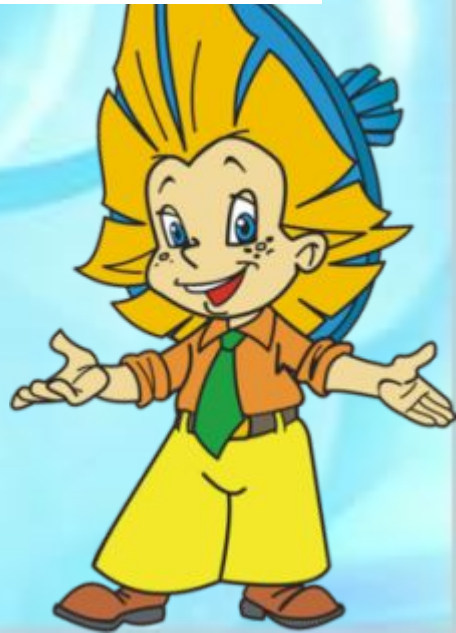

Саннарны үсә бару тәртибендә ук белән тоташтыр.

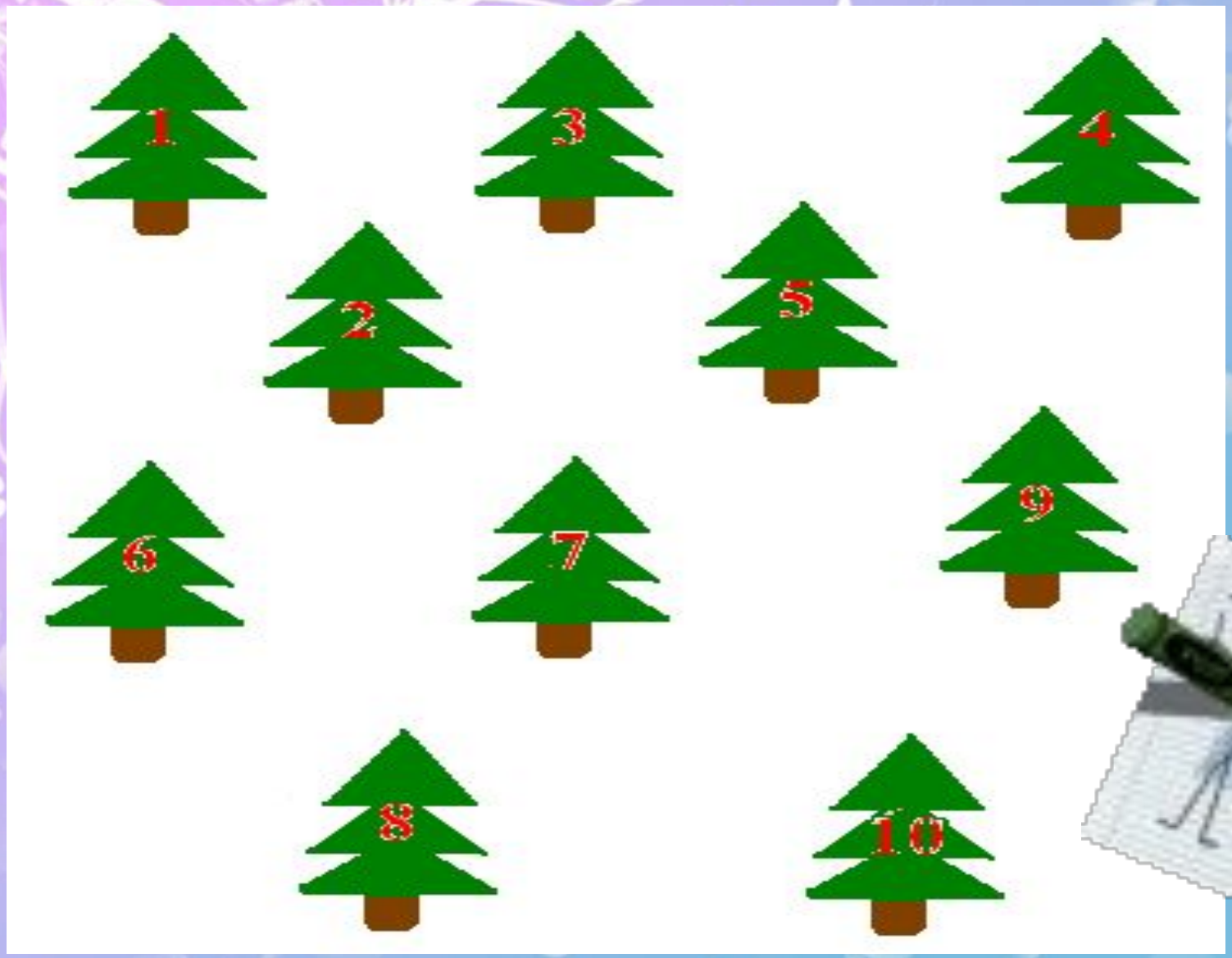

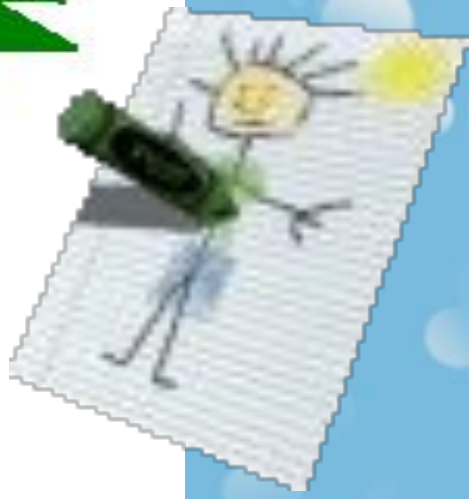

Сәгать нинди вакытны күрсәтә.

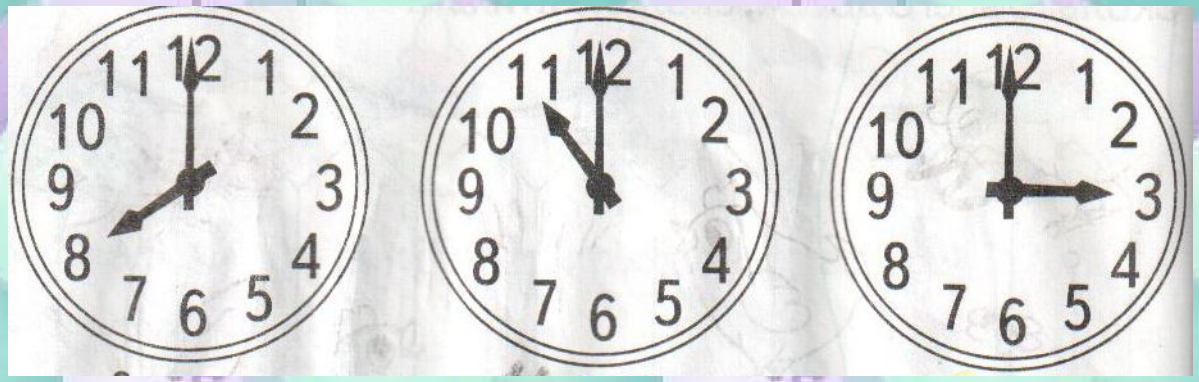

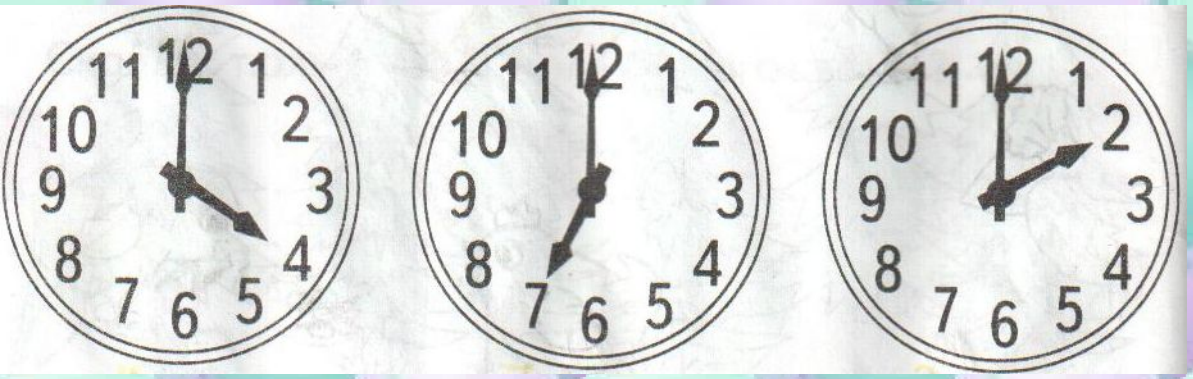

Мәсьәләне чишәргә.

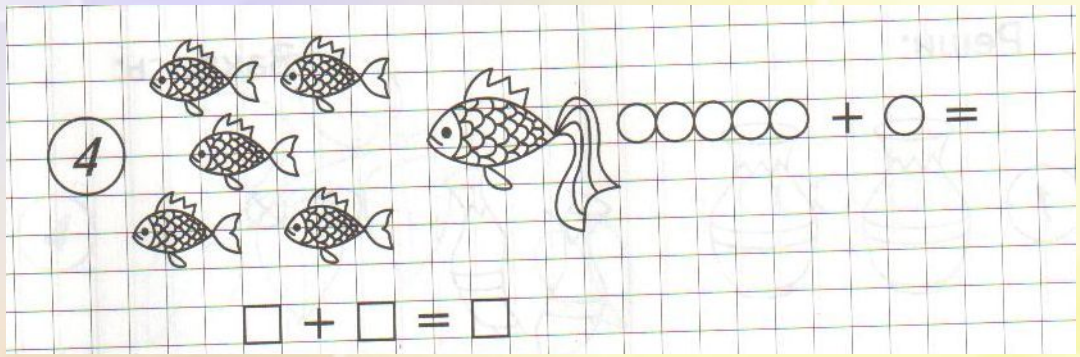

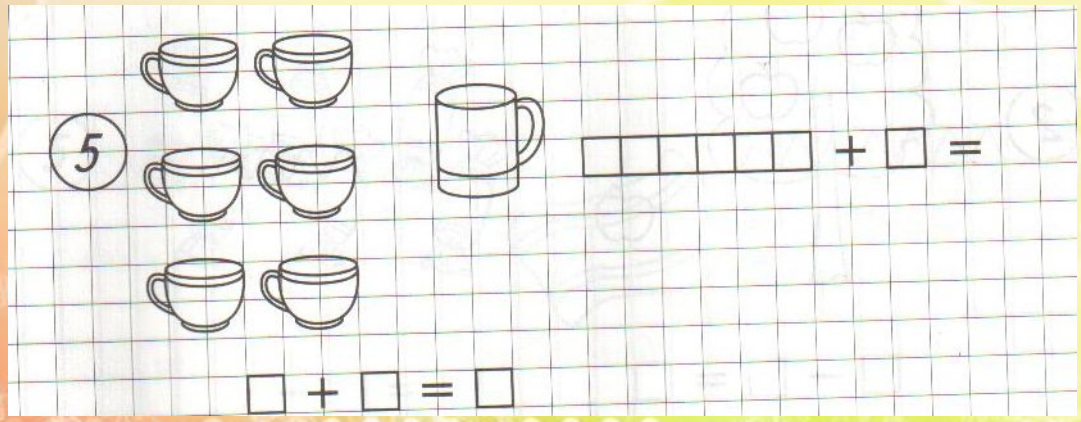

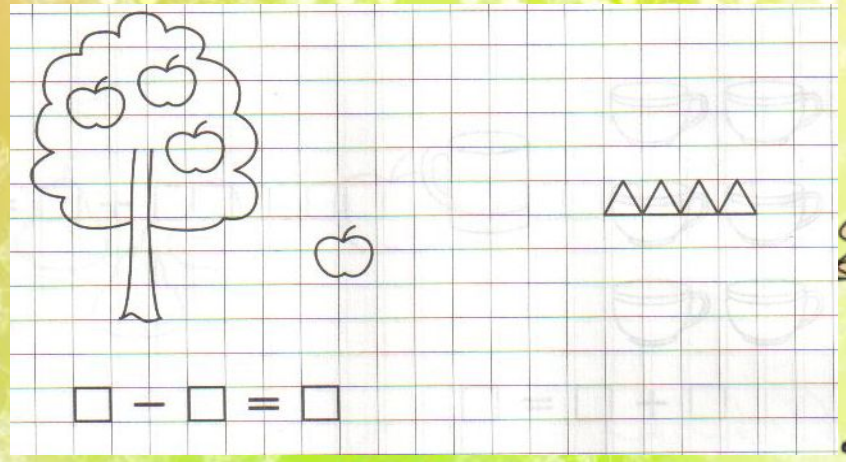

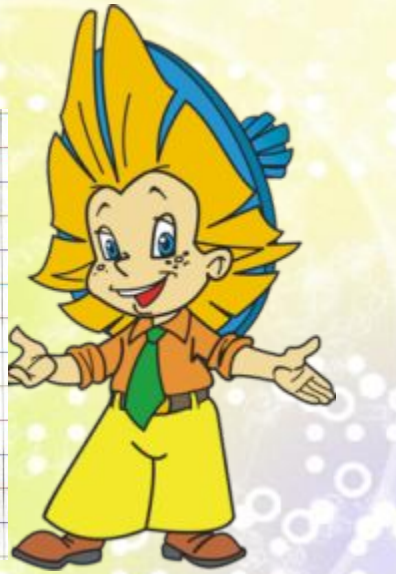