Математика 1 класс

Тема урока:

«Вычитание числа 4.»

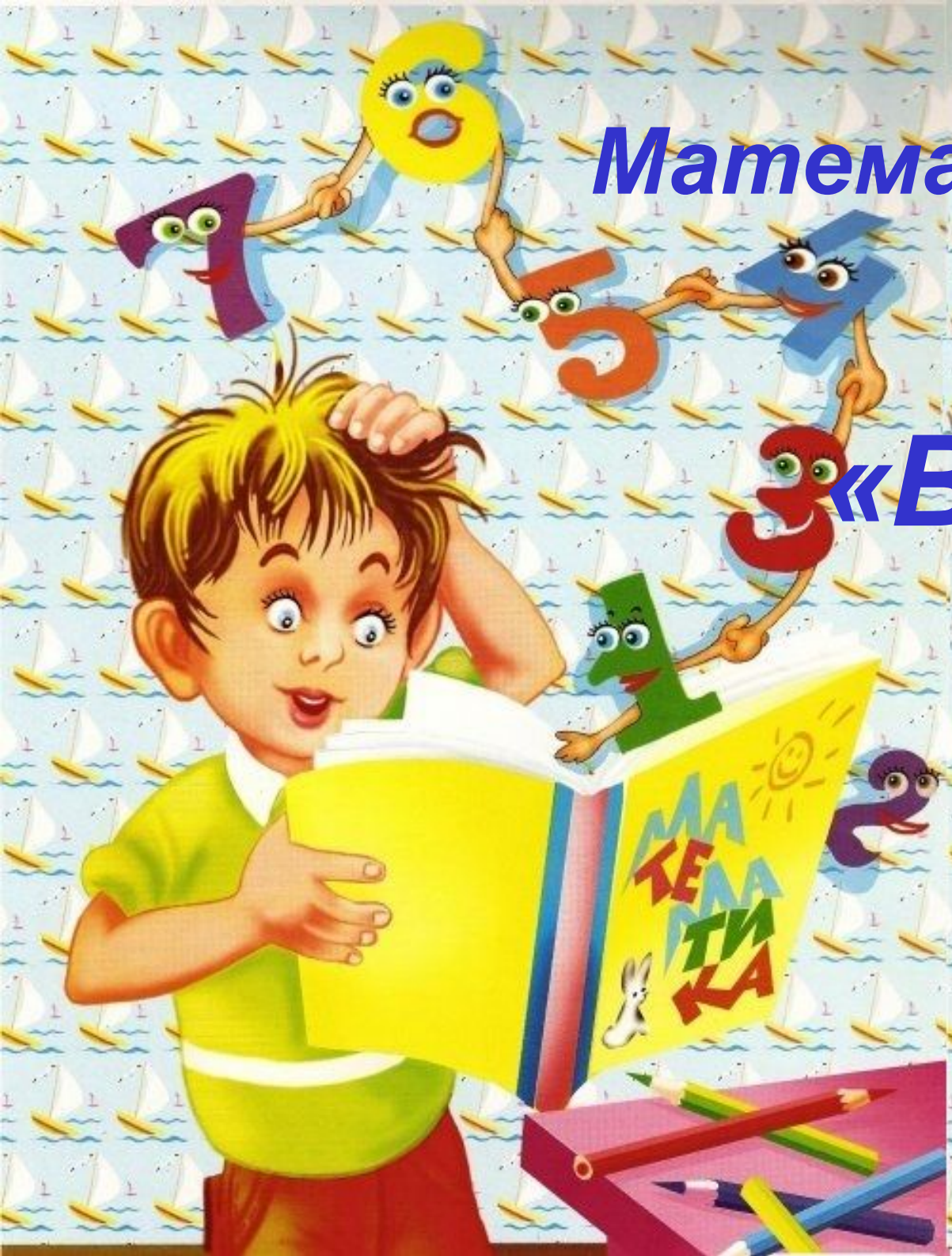

17 декабря.
Классная работа.

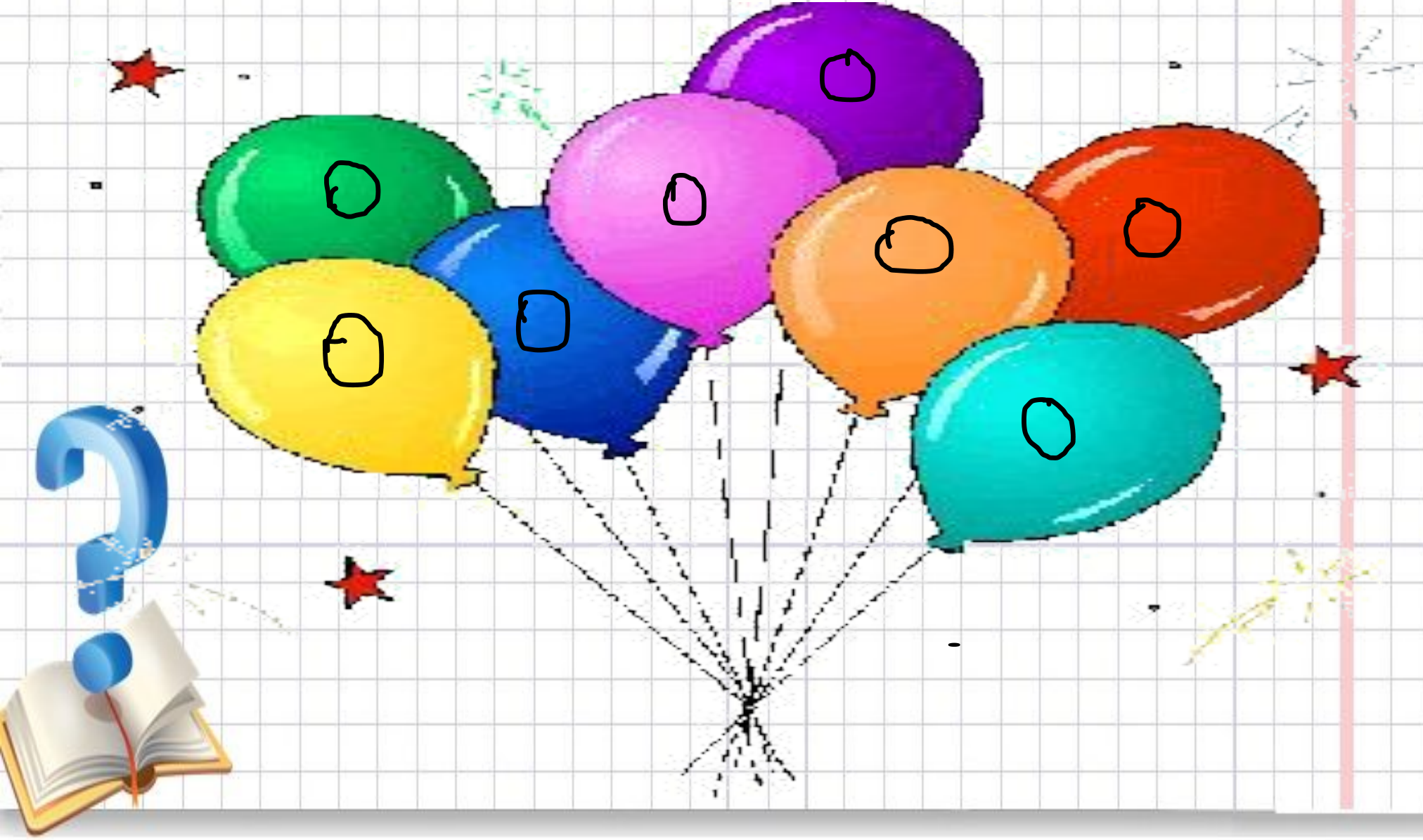

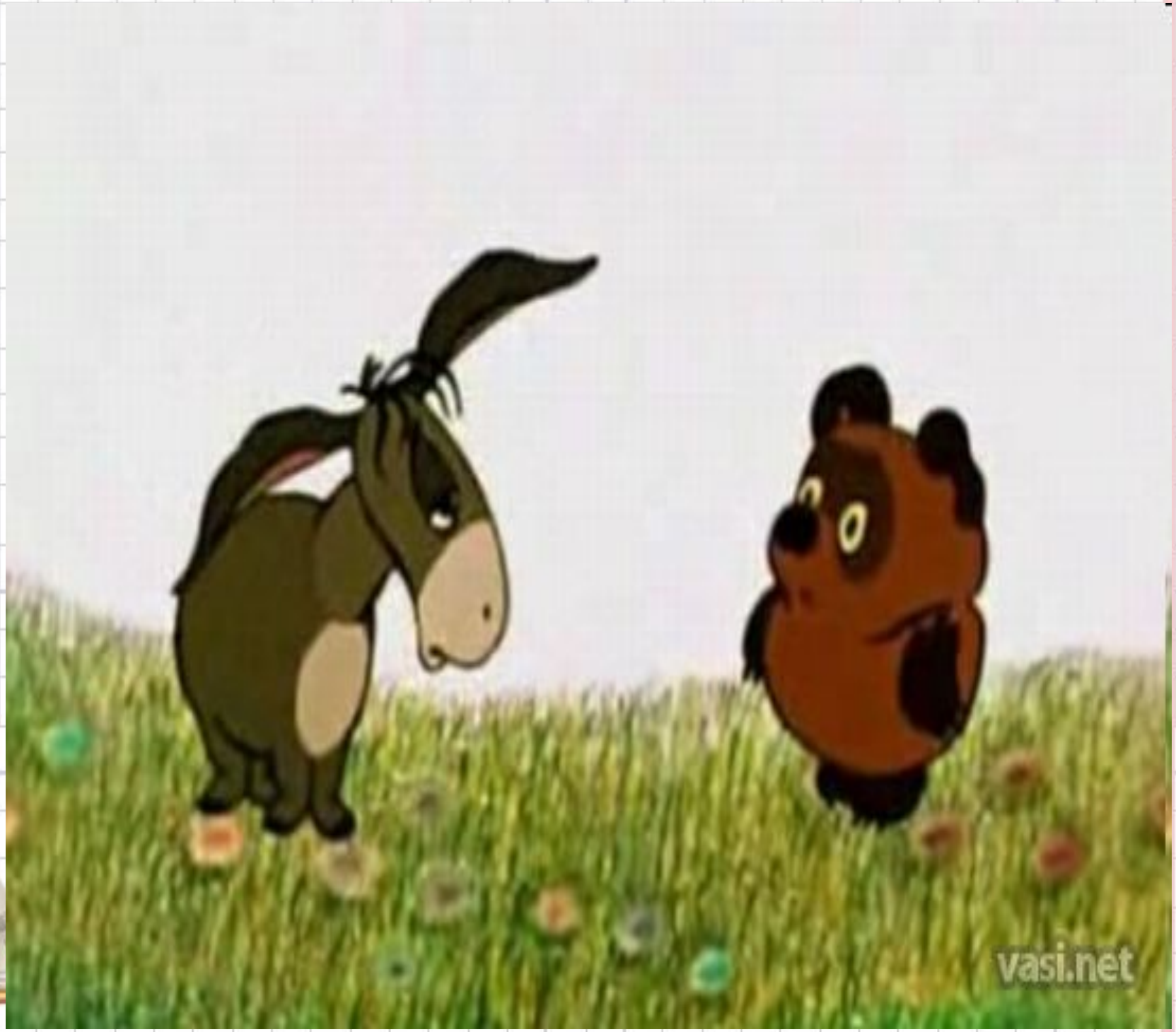
vasi.net

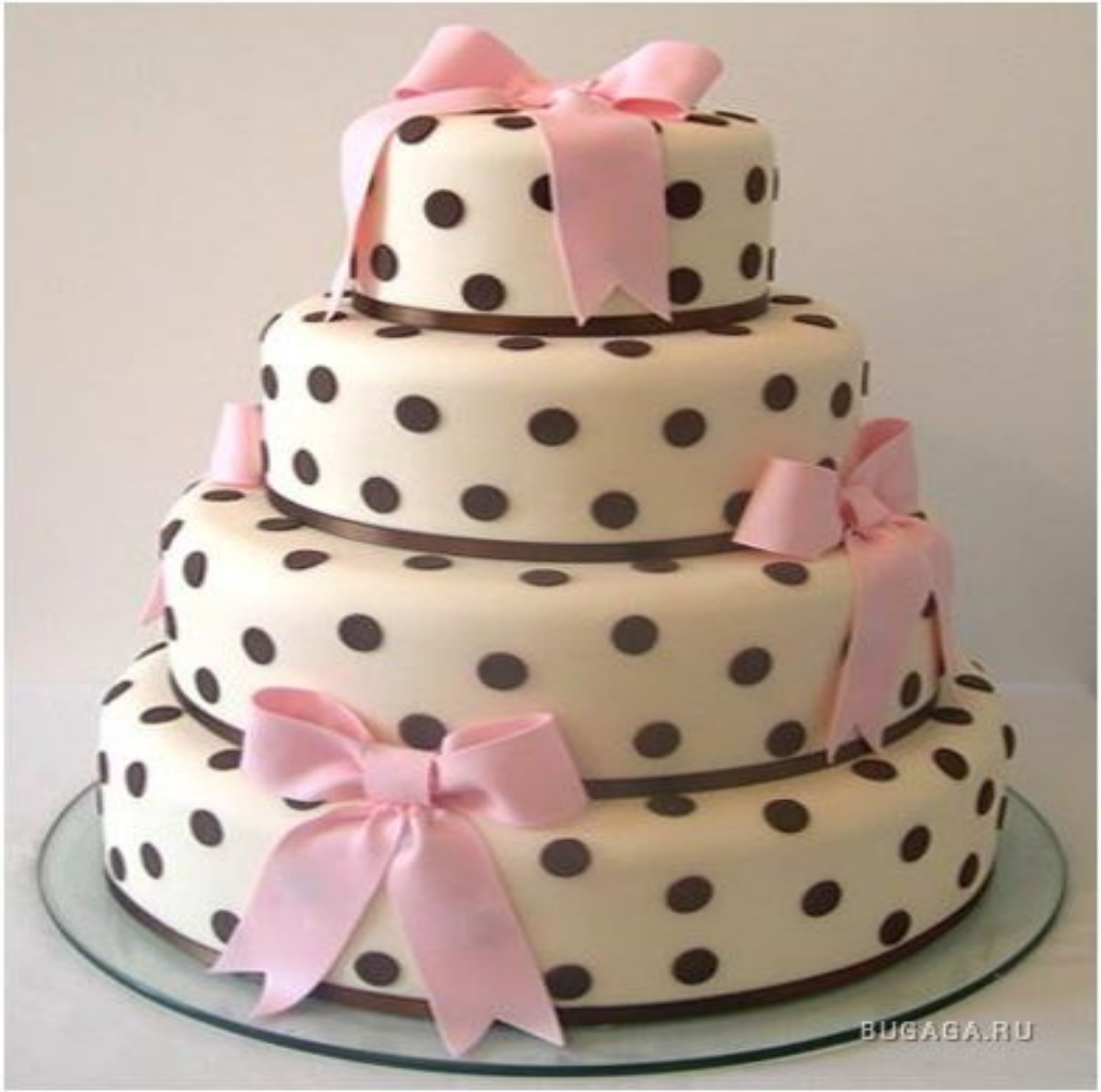
BUGAGA.RU

Какие фигуры пропущены?

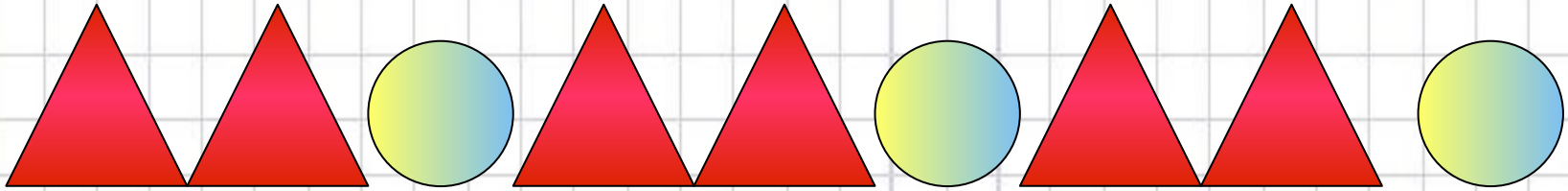

Найди ответ в конце цепочки

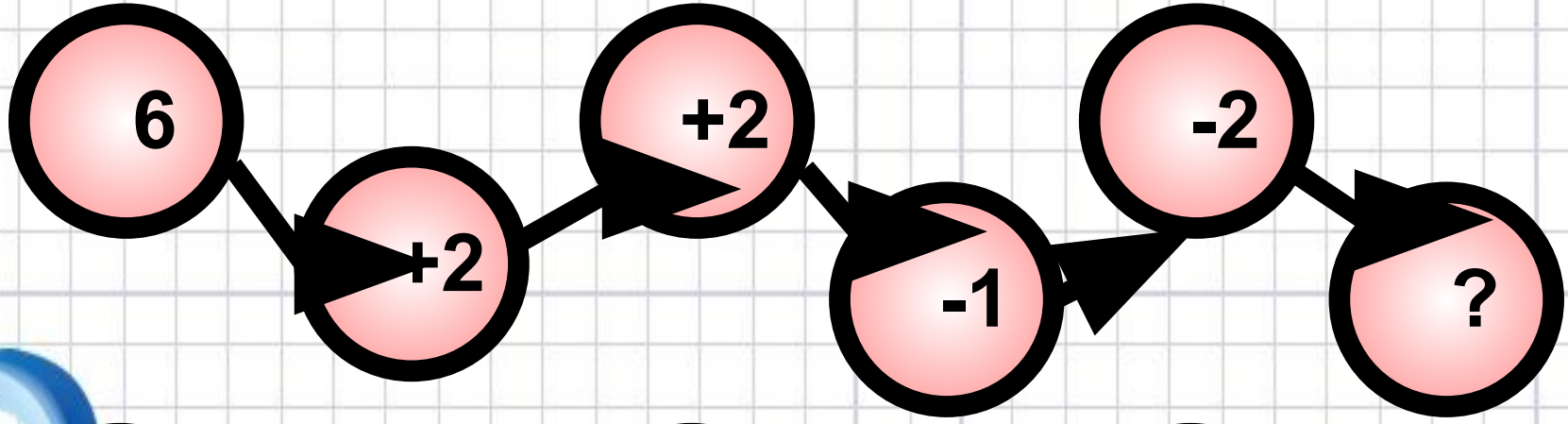

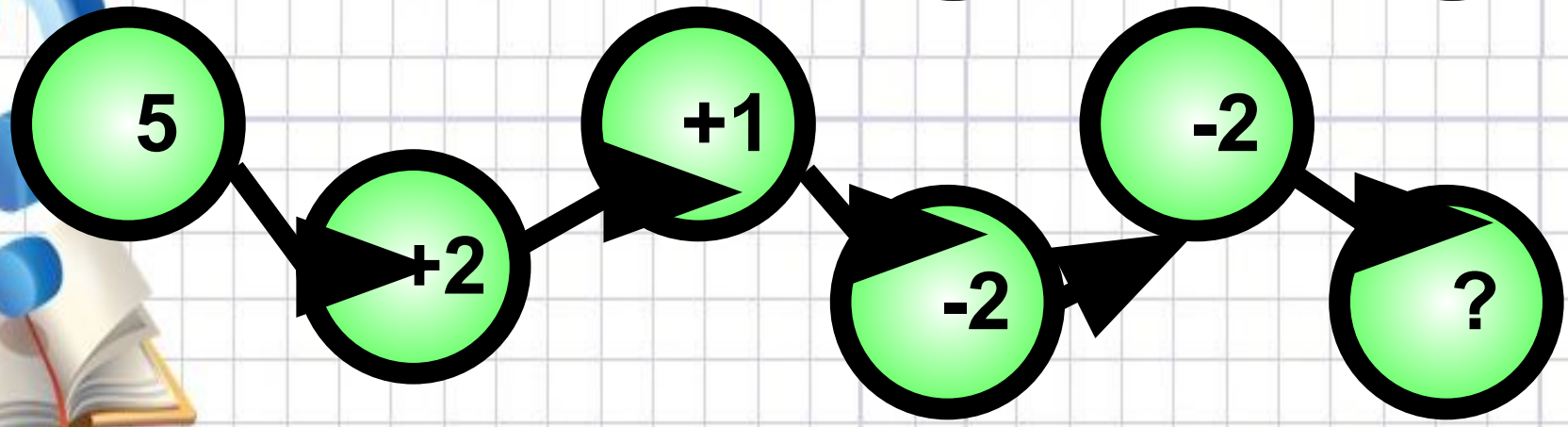

1. Сколько хвостиков у 9 осликов?
2. Сколько лапок у двух медвежат?
3. Сколько ушек у пяти хрюшек?

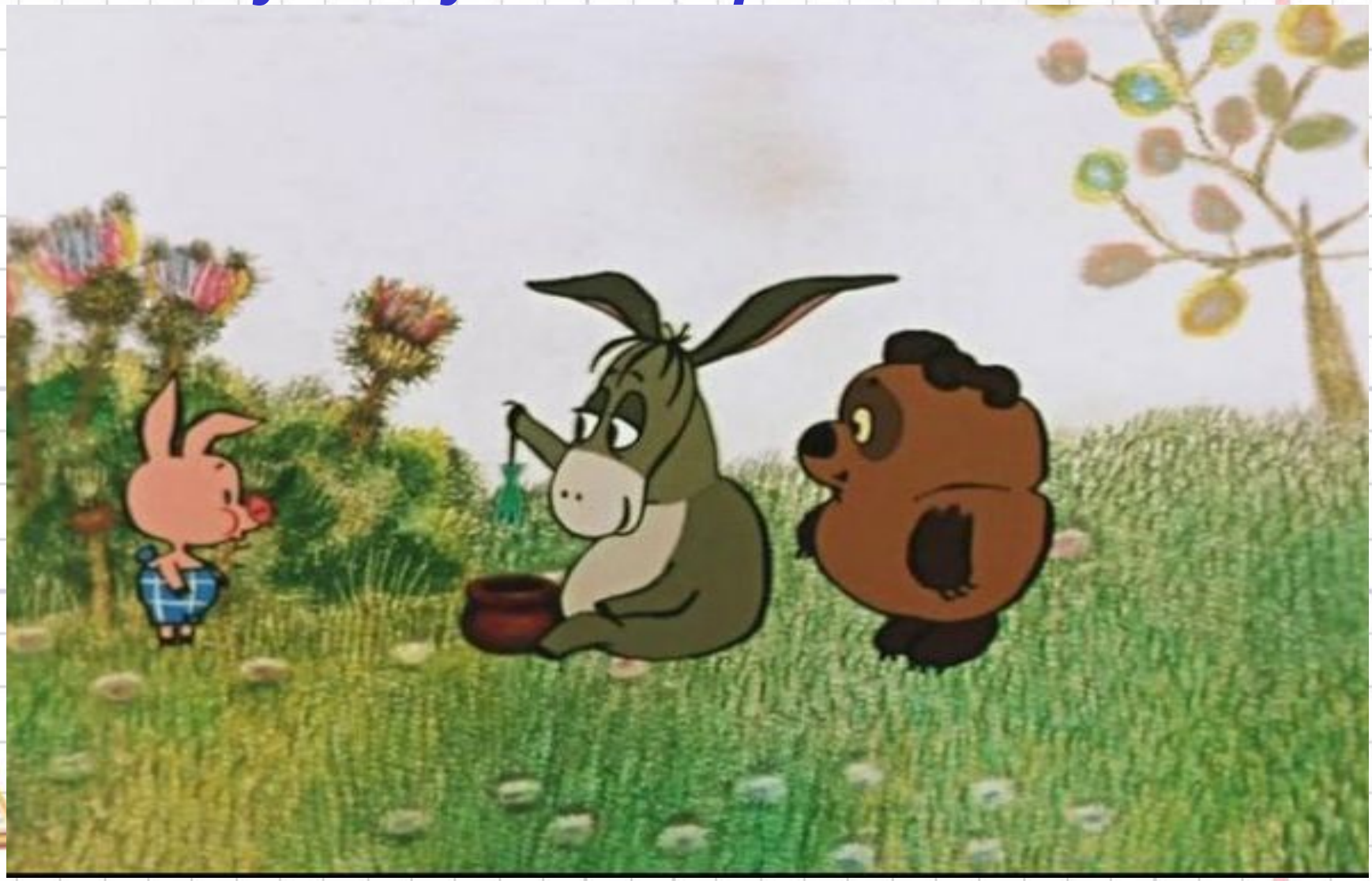

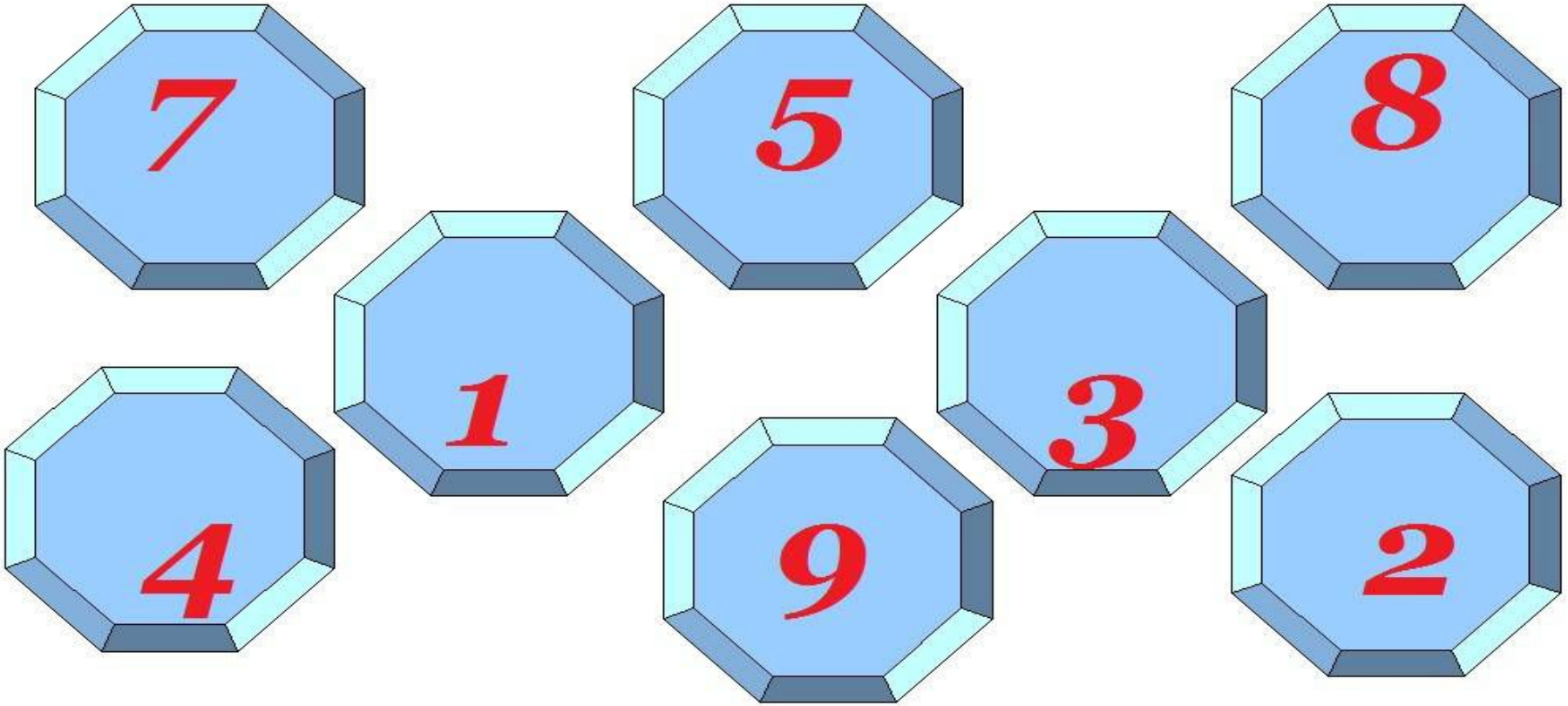

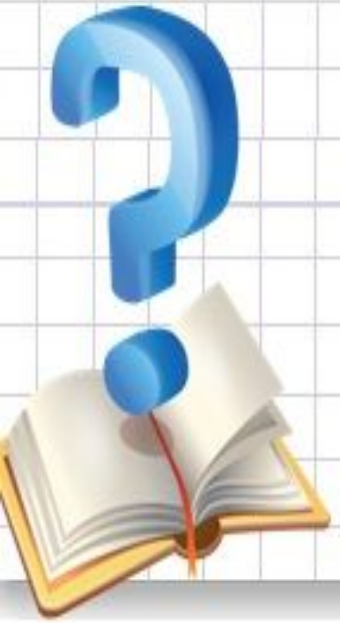

Назови эти числа по порядку, начиная с самого маленького.

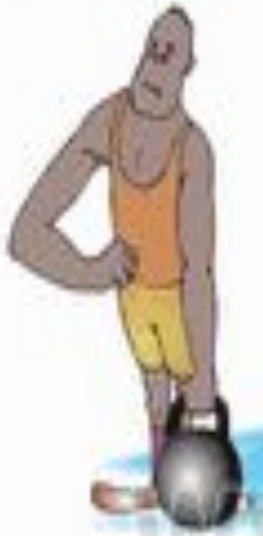

Вот четверки - силачи
поднимают кирпичи,
выжимают гири,
пуда на четыре!

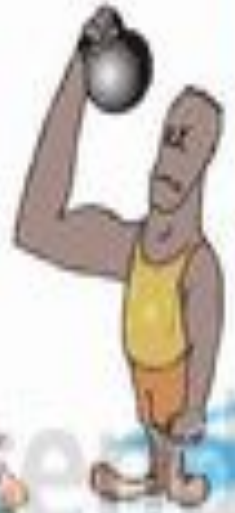

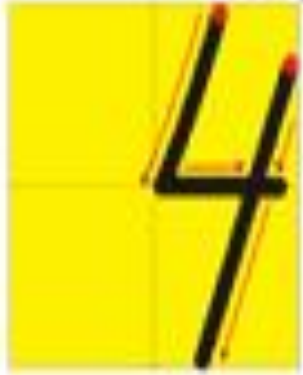

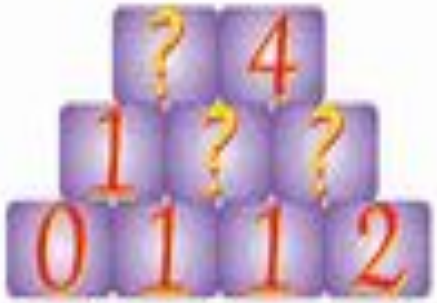

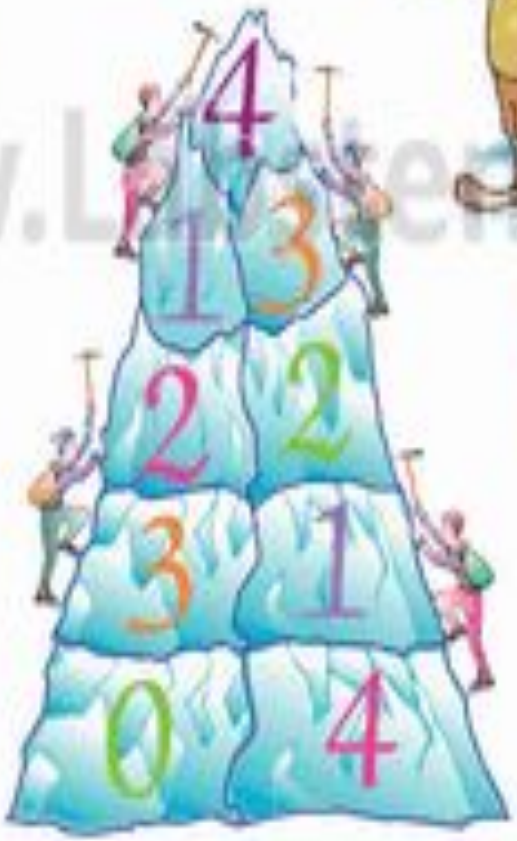

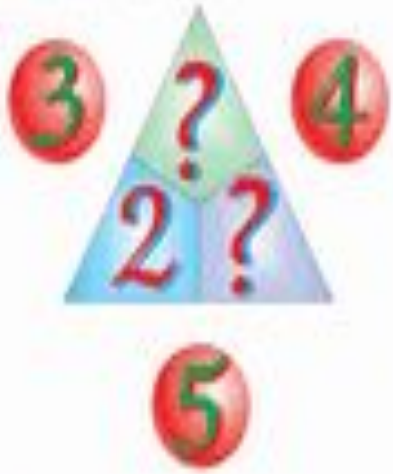

Цифра сильная
Четыре,
выжимать умеет
Гири!

www.Legend.ru

Работа в тетрадях.

Выписать только те примеры, в записи которых есть число 4.

6+4=	5-2=	10-4=
3+3=	6-4=	4+4=
9-4=	4-4=	2+6=
5-4=	10-2=	3- 0=

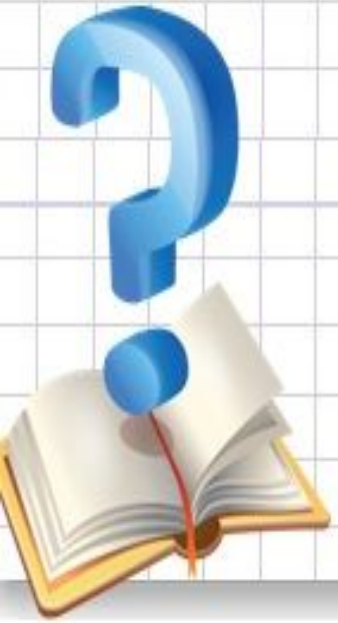

ПРОВЕРИМ!

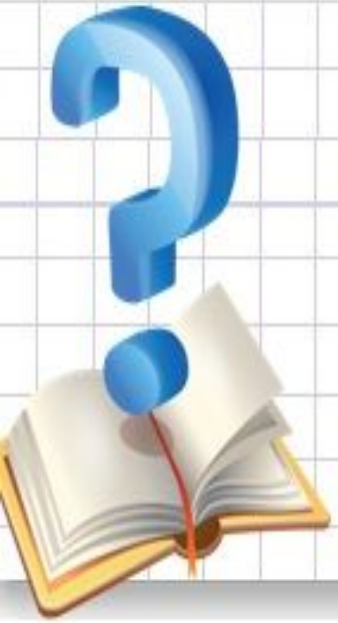

6+4=10 10-4=6 5-4=1

6-4=2 4+4=8

9-4=5 4-4=0

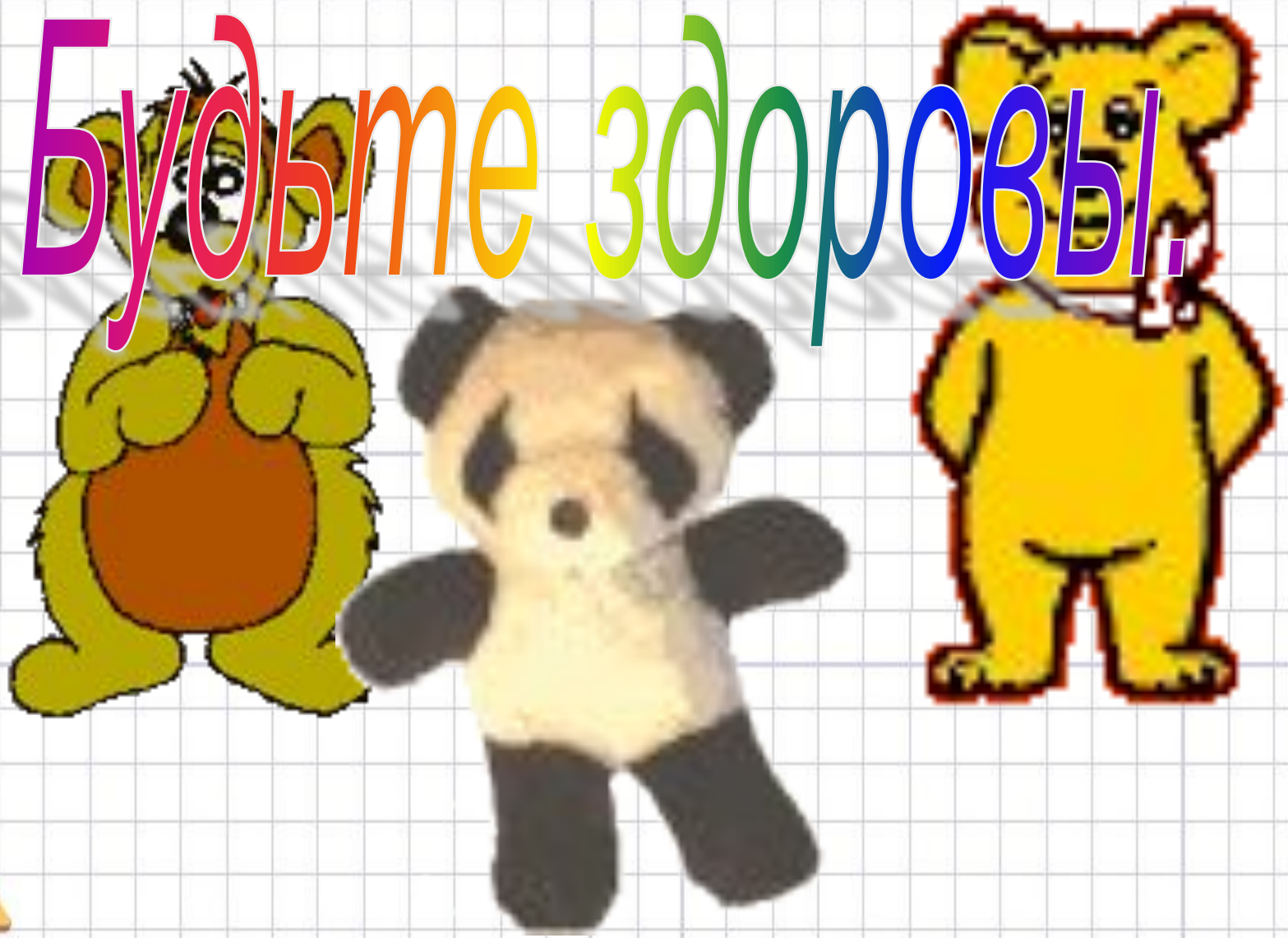

Сделаем зарядку.

Будьте здоровы.

Решаем задачи

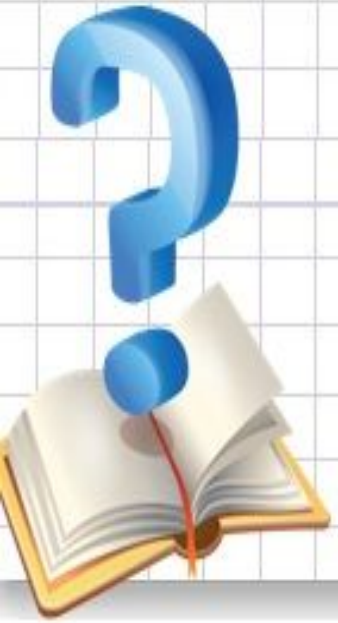

Задача.

- условие
- вопрос
- рассуждение
- решение
- ответ

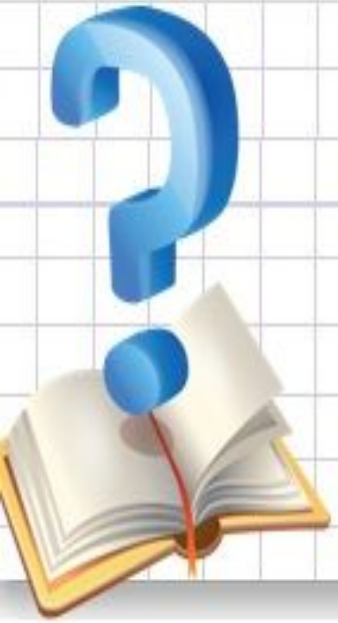

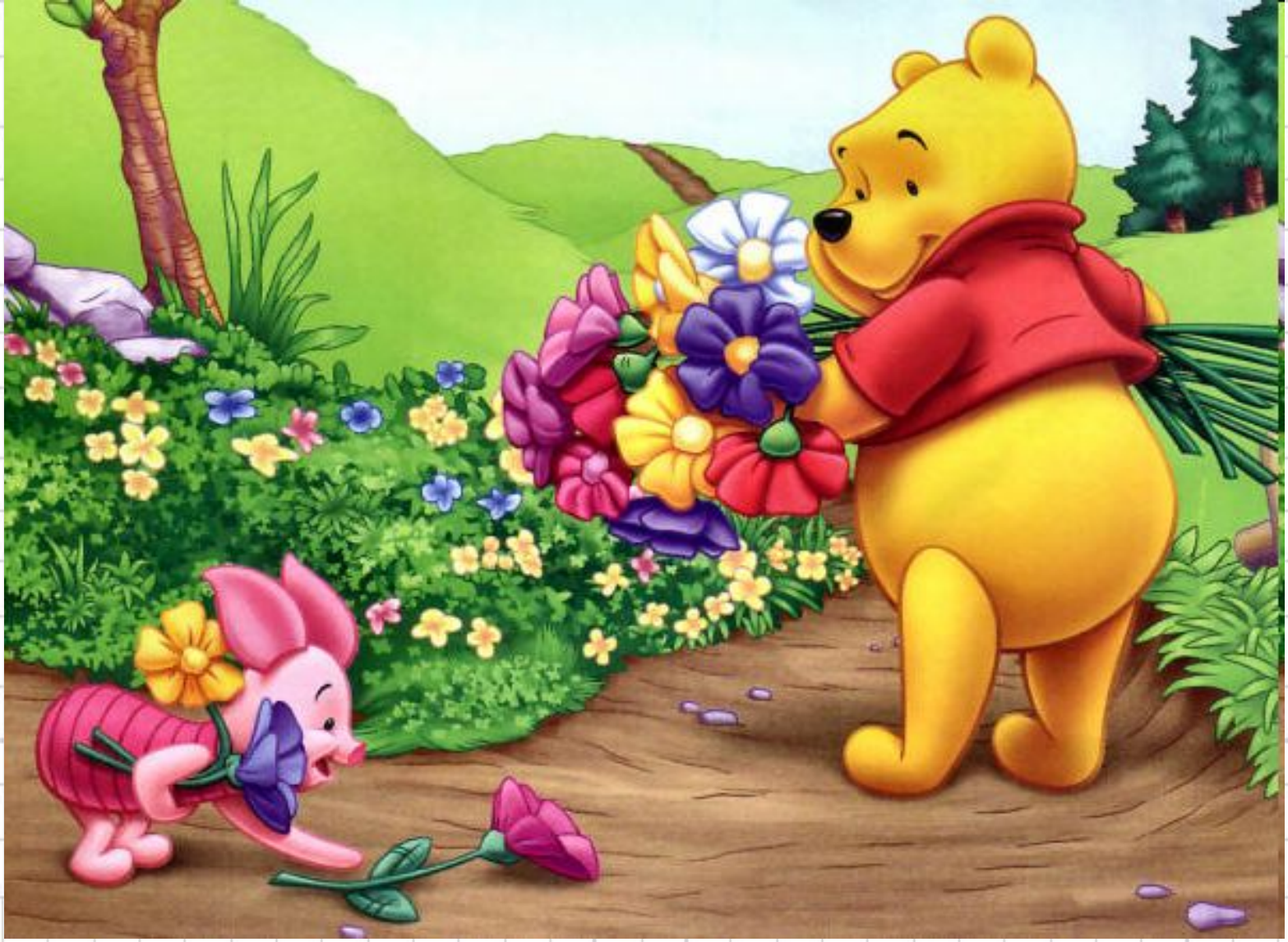

10+3 = 13 (ц.)

Ответ : 13 цветов

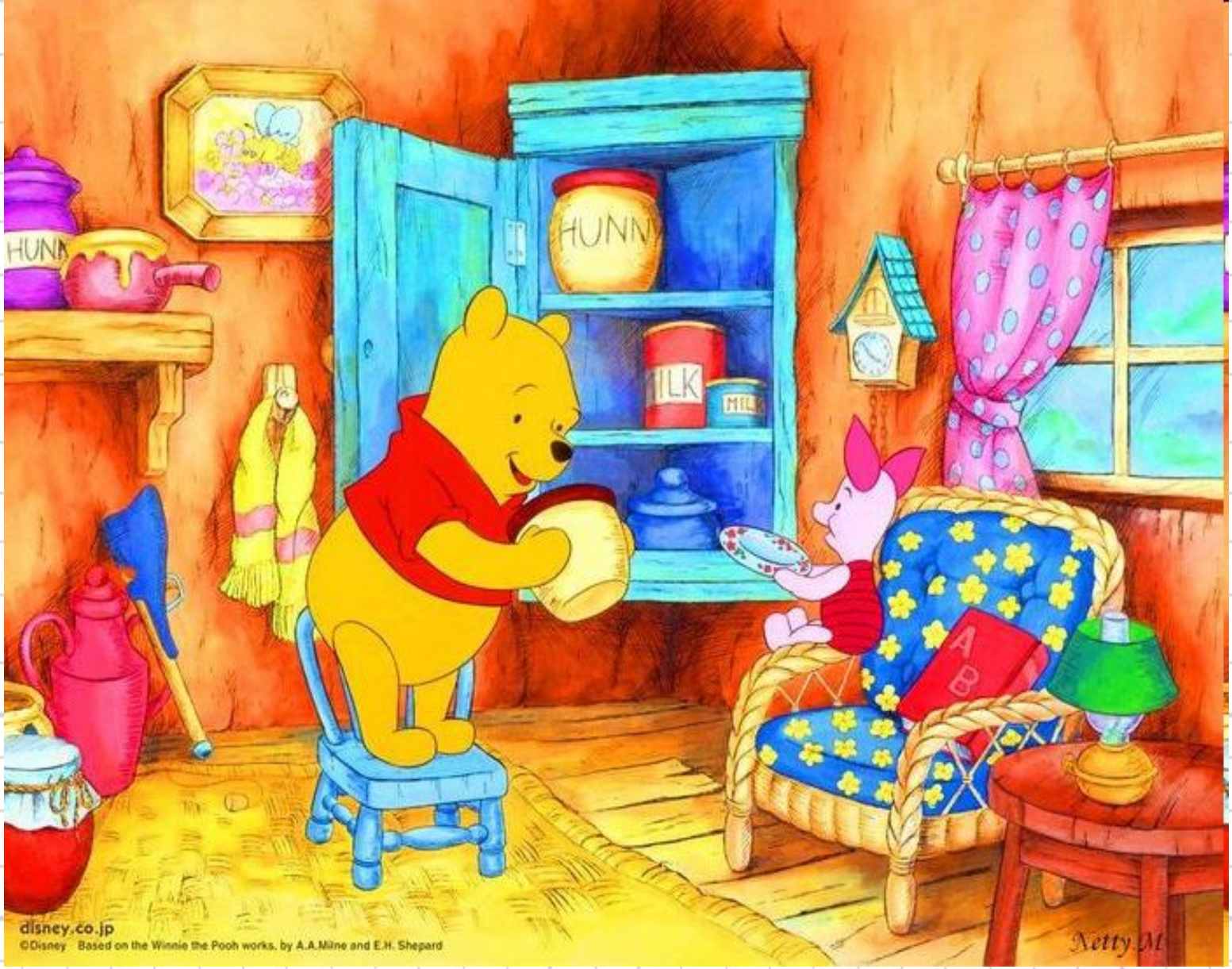

5 -1 = 4 (б.)

Ответ: 4 банки

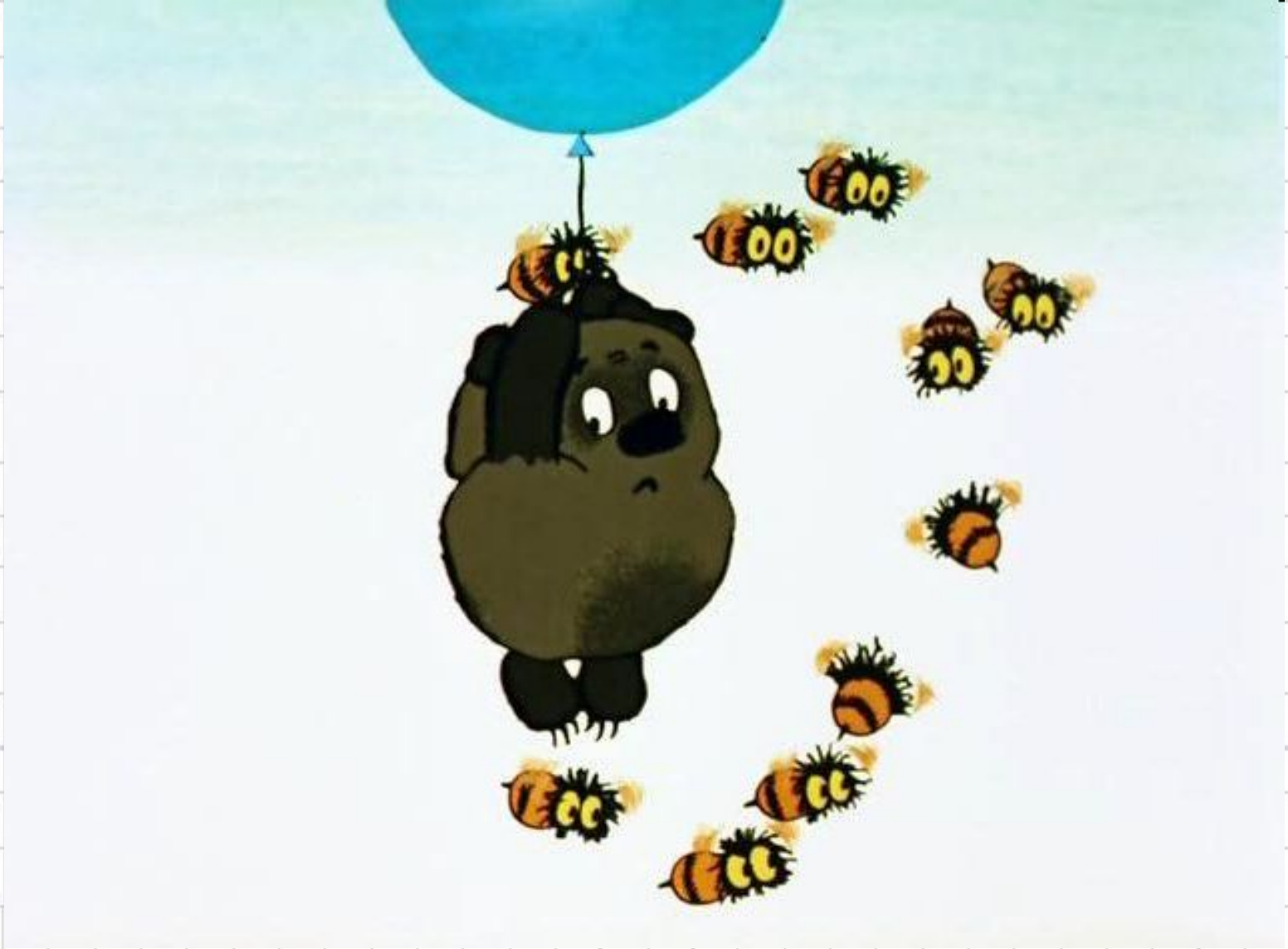

□ + □ = □(…)

Ответ : …

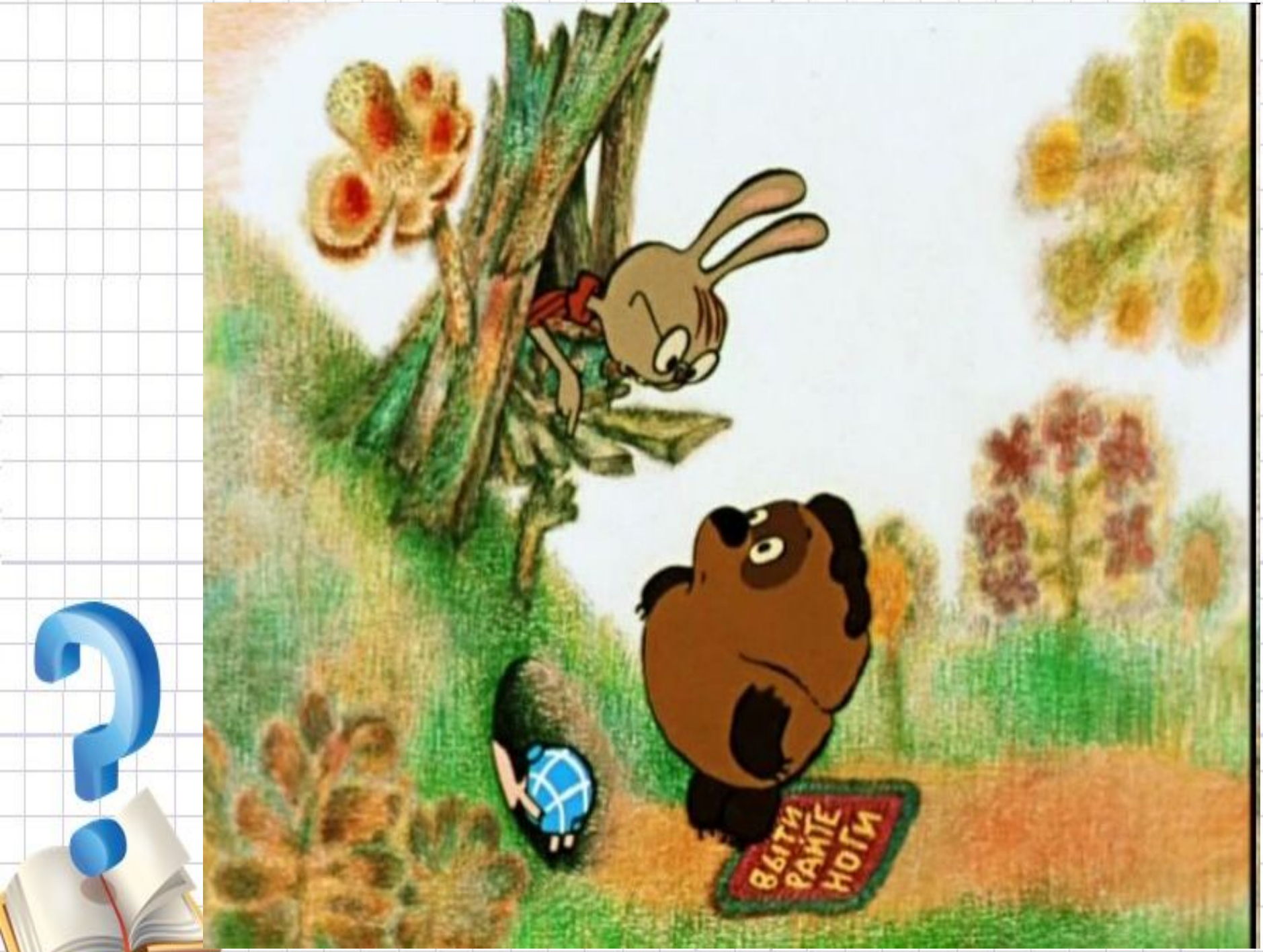
ВЫТЯ
РАЙТЕ
НОГИ

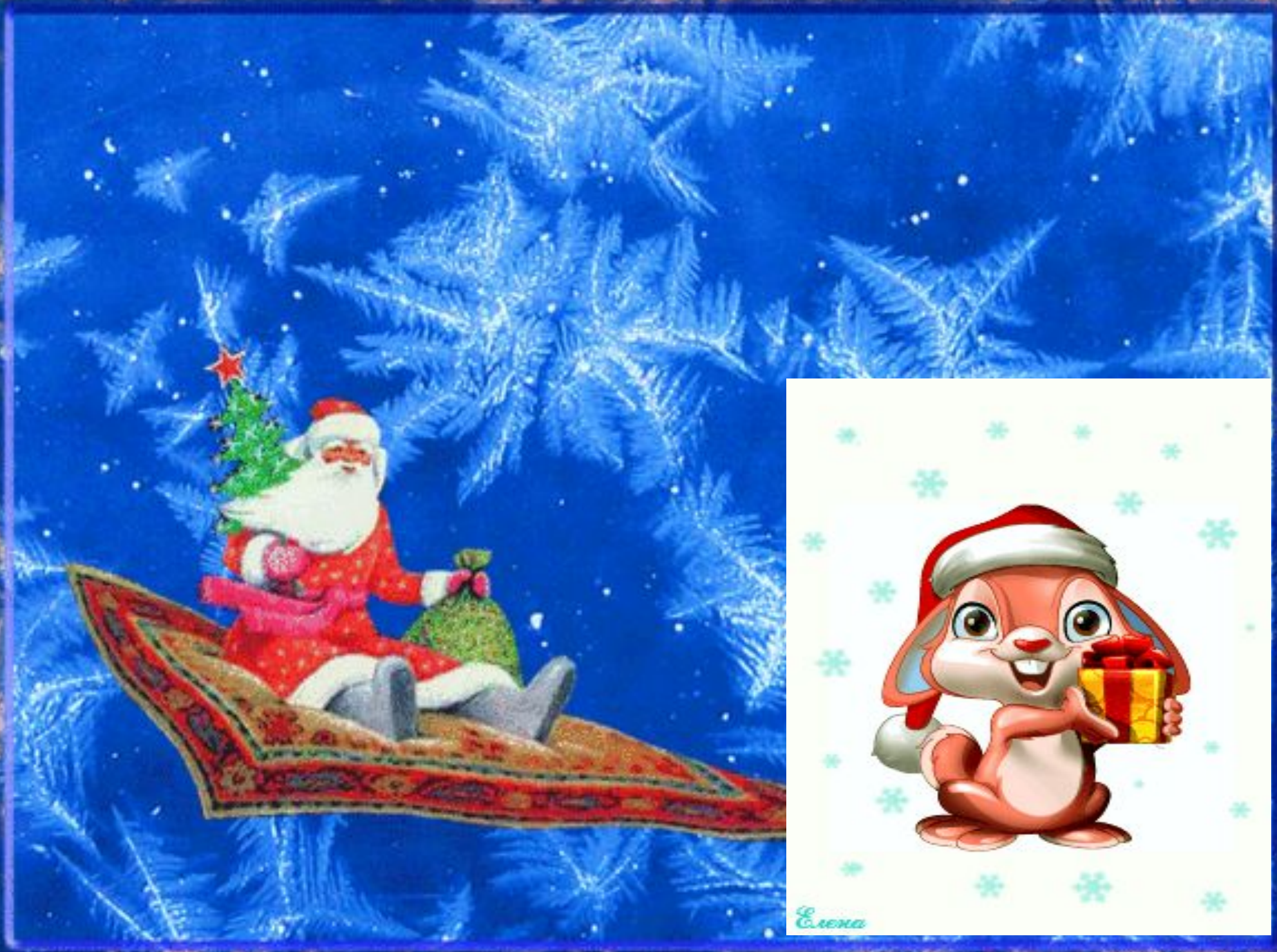
Елена

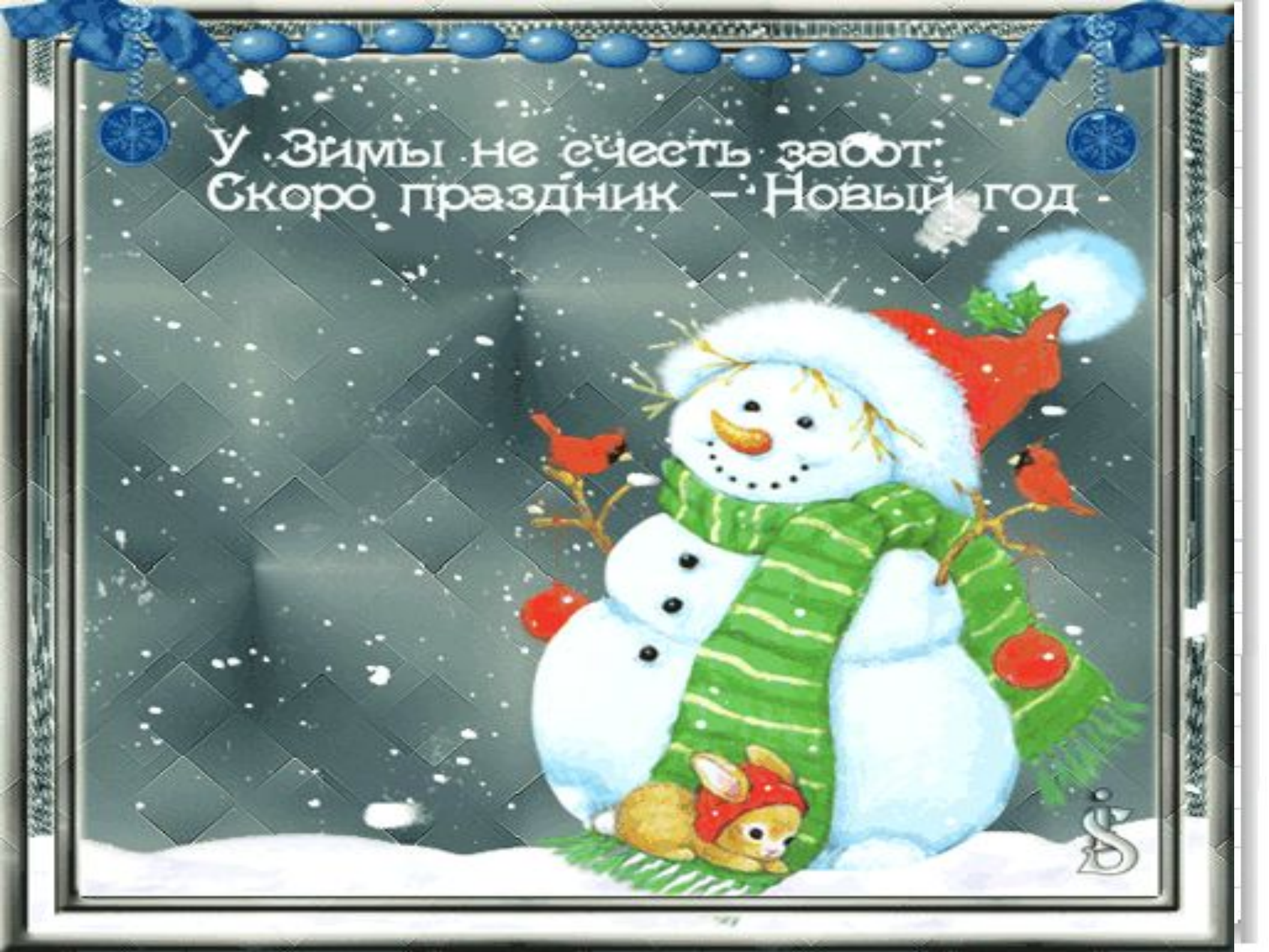
У Зимы не счесть забот:
Скоро праздник – Новый год

Спасибо за работу на уроке!