7 октября,

2014 год,

вторник.

К задуманному числу прибавили 1 и получили 7. Какое число задумали?

Какое число при счёте следует за числом 9?

Число на 1 меньше, чем 8.

Какое число имеет соседей 3 и 5?

Какое число предшествует числу 4?

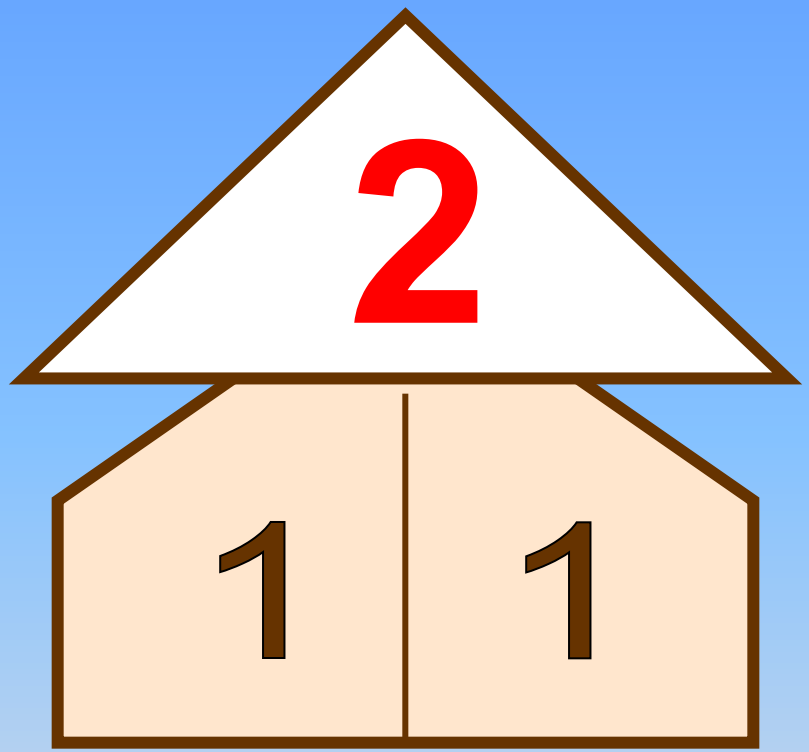

1 2 3 4 5 6 7 8 9 10

2
1
1

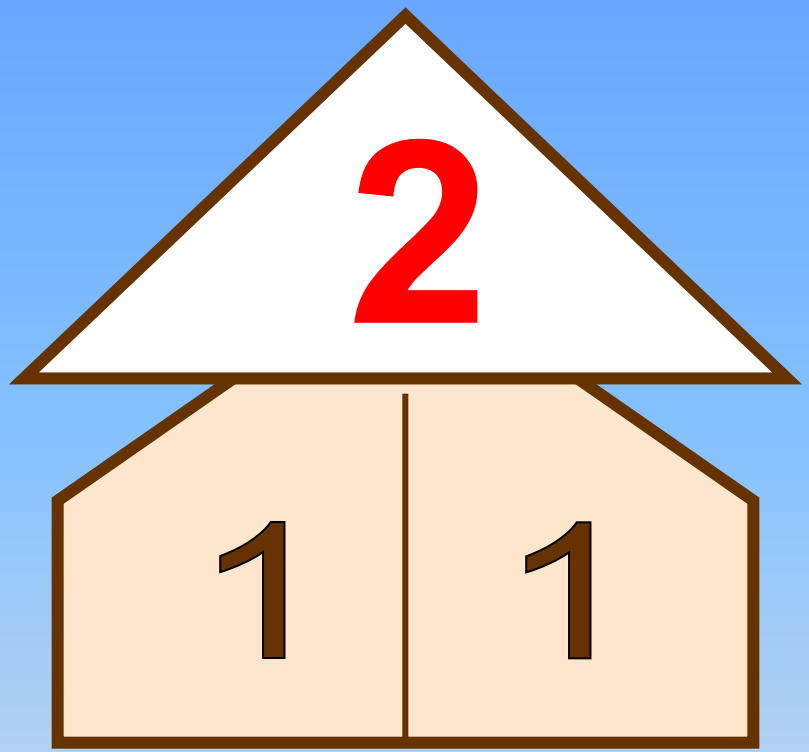

1+1=2

2-1=1

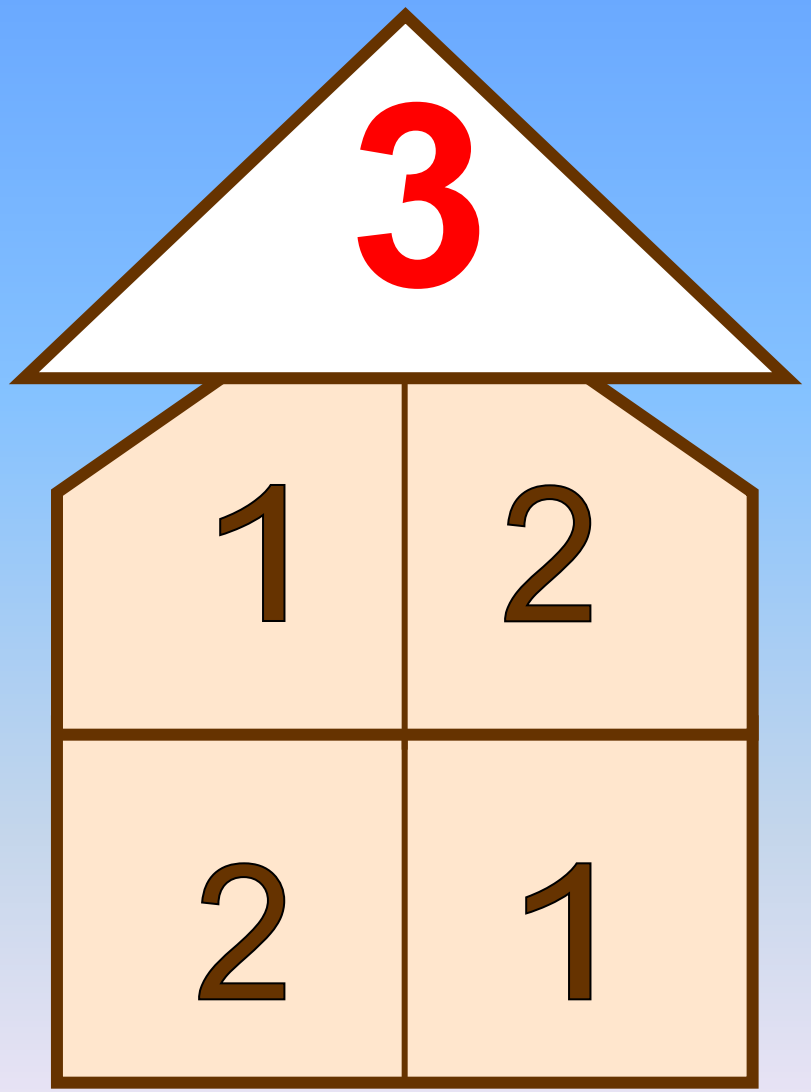
3
1
2
2
1

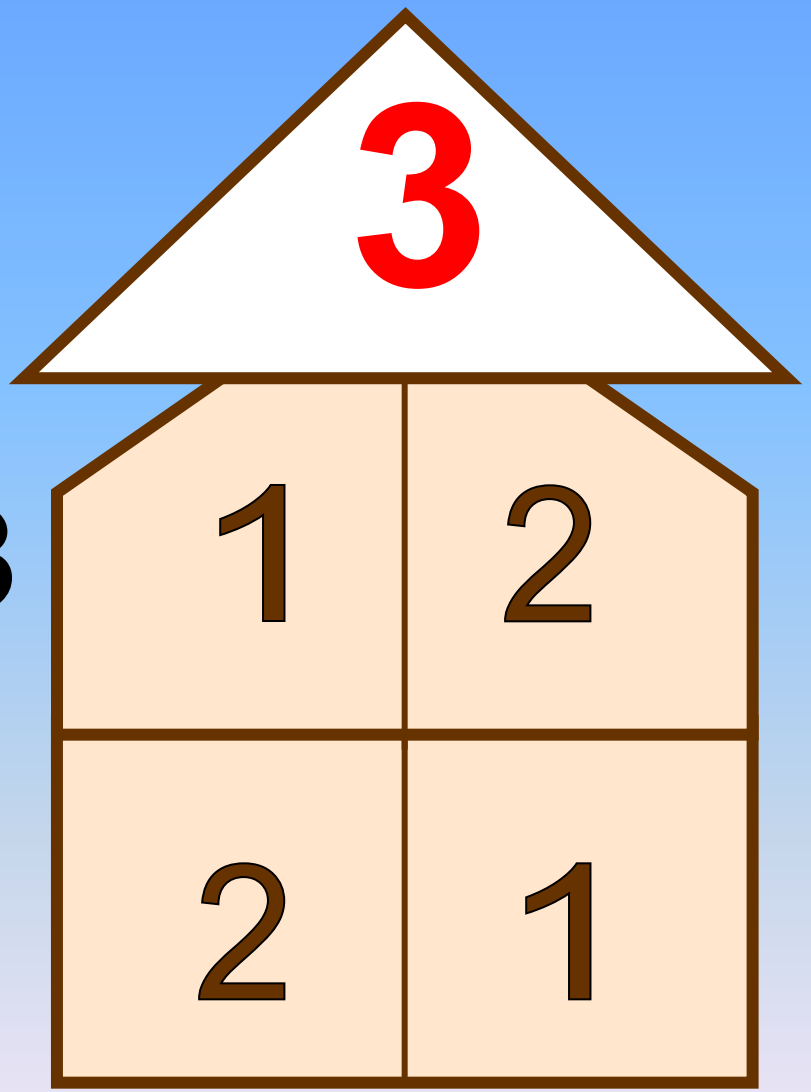

1+2=3

2+1=3

3-1=2

3-2=1

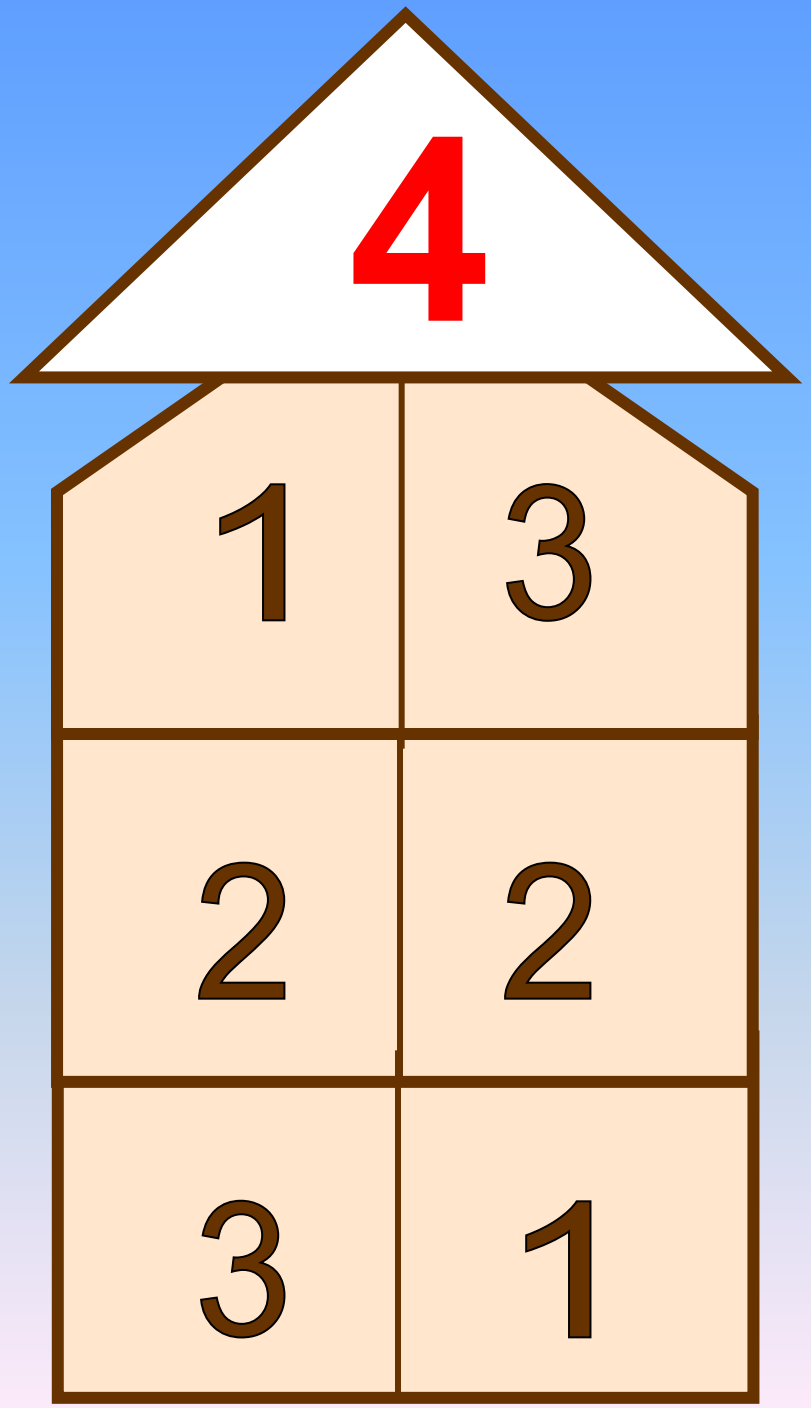
4
1
3
2
2
3
1

4

1	3
2	2
3	1

1+3=4

2+2=4

3+1=4

4-1=3

4-2=2

4-3=1

1 2 3 4 5 6 7 8 9 10

Отдыхай-ка

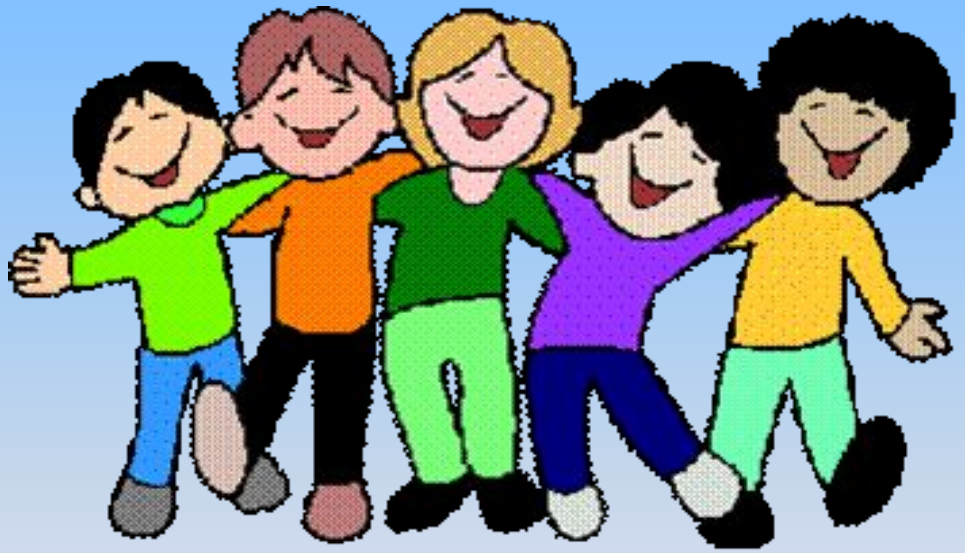

Число пять.
Цифра 5.

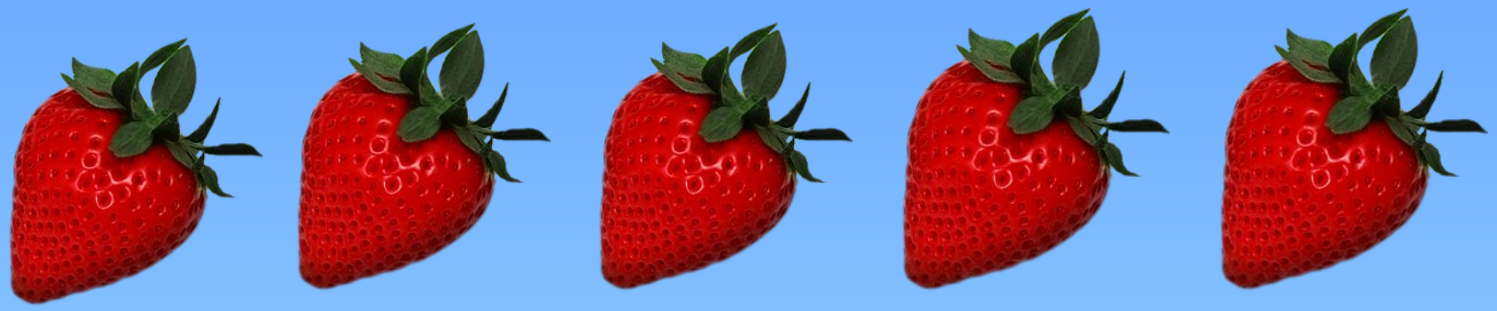

1+1+1+1+1=5

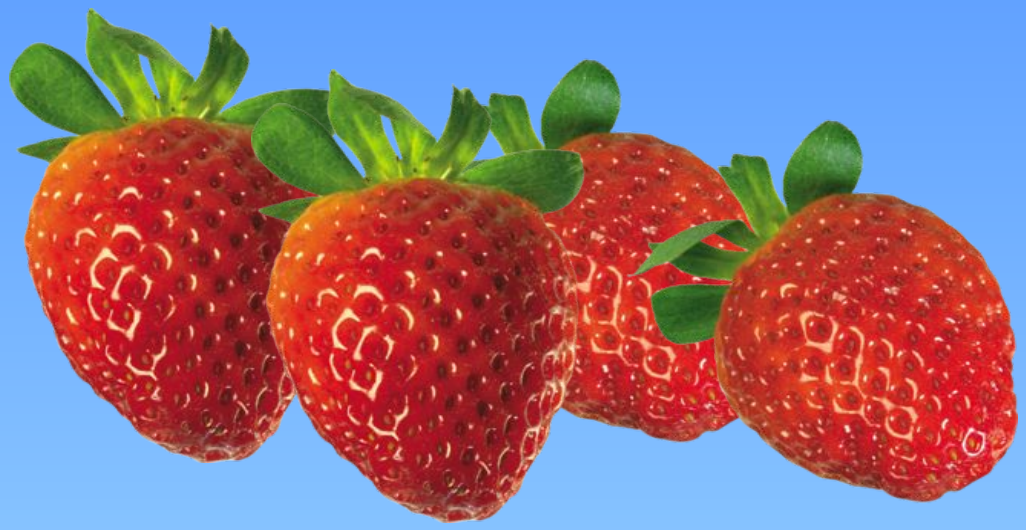

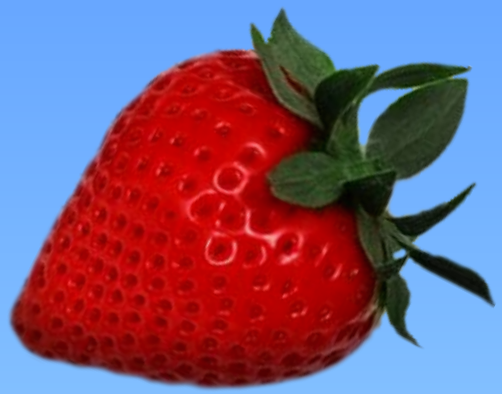

4+1=5

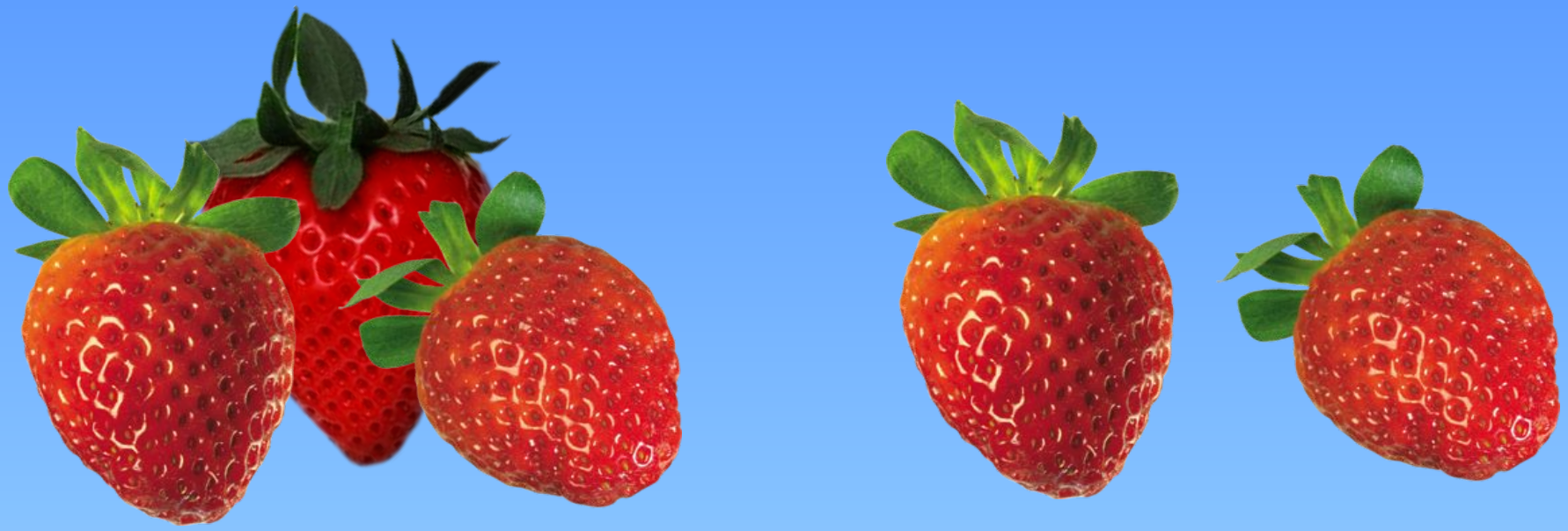

3+2=5

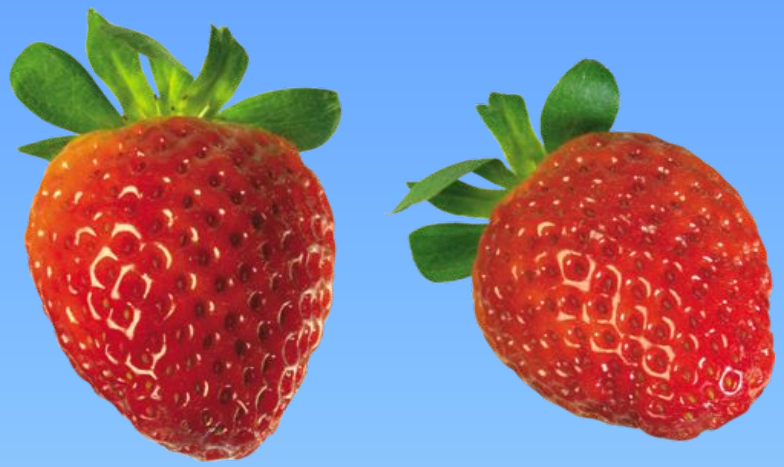

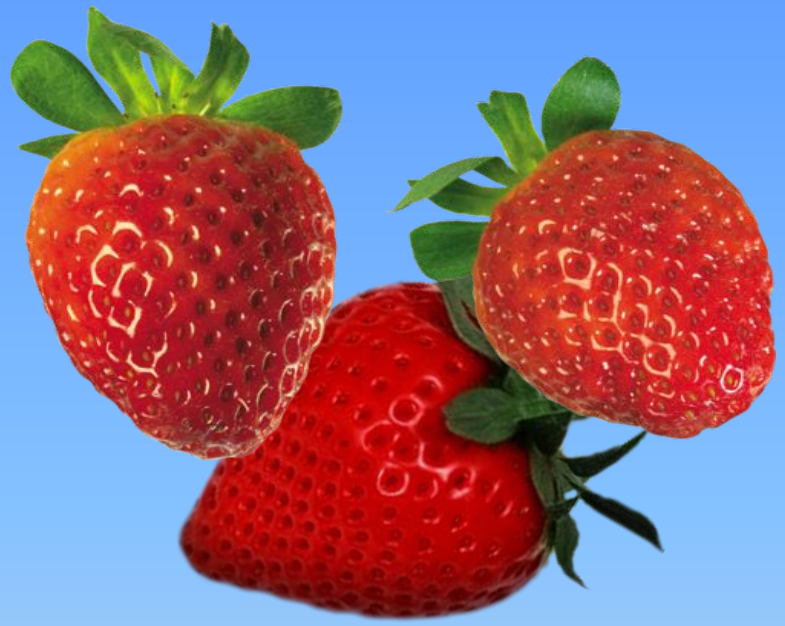

2+3=5

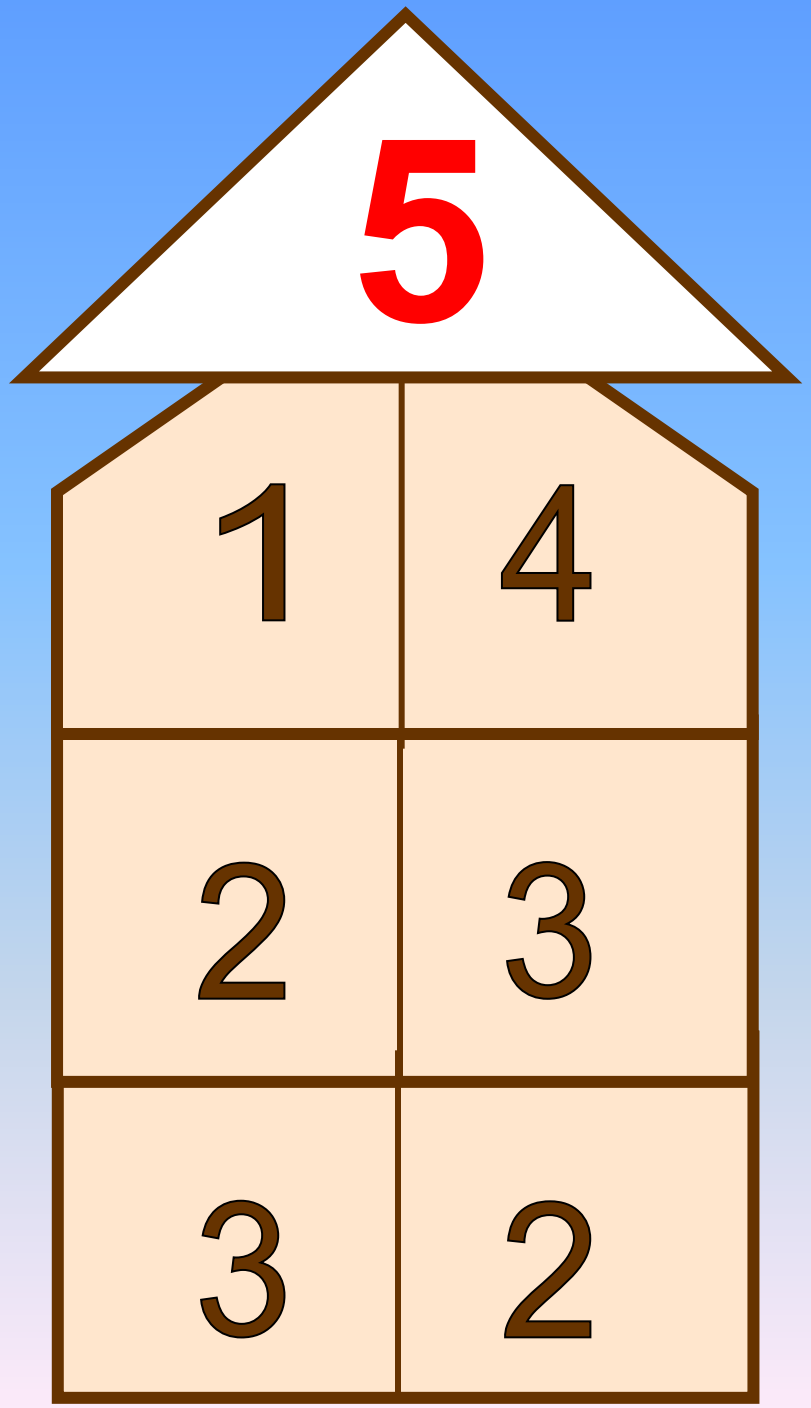
5
1
4
2
3
3
2

5

1+4=5	1	4	5-1=4
2+3=5	2	3	5-2=3
3+2=5	3	2	5-3=2

Отдыхай-ка

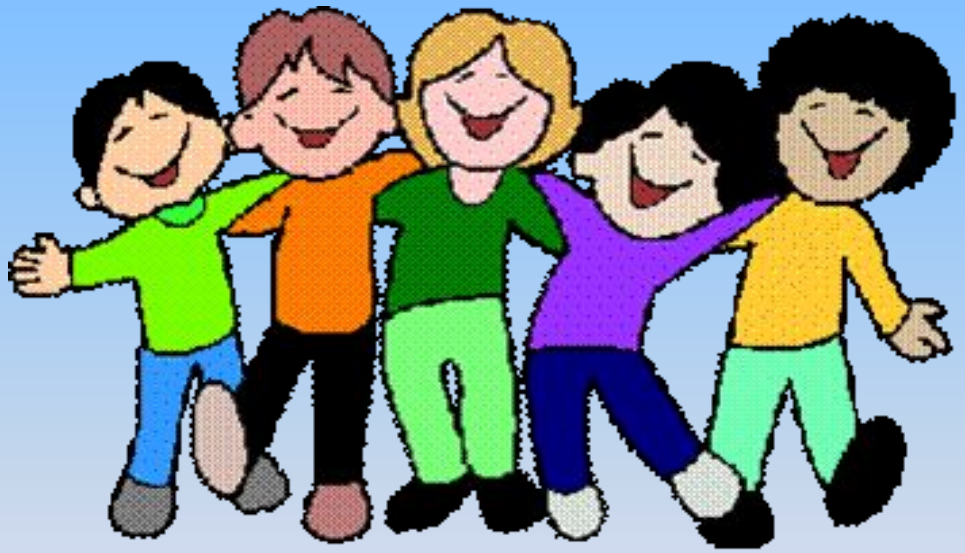

1 2 3 4 5

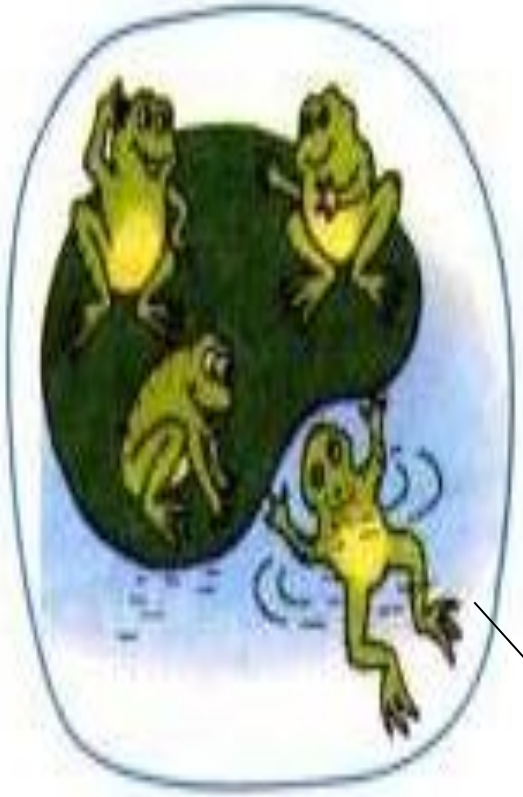

Выбери для каждого рисунка свою запись.

$3 - 1 = 2$

$5 - 2 = 3$

$3 + 1 = 4$

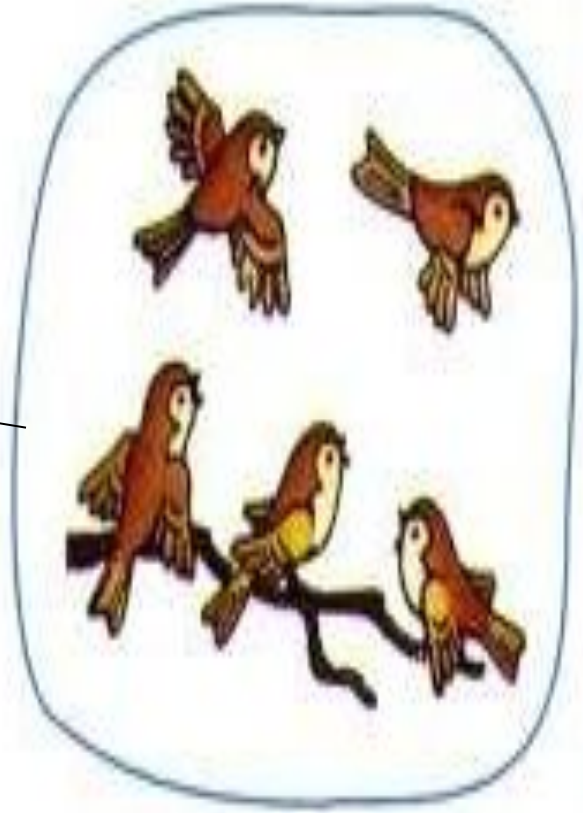

Дорисуй кружки.

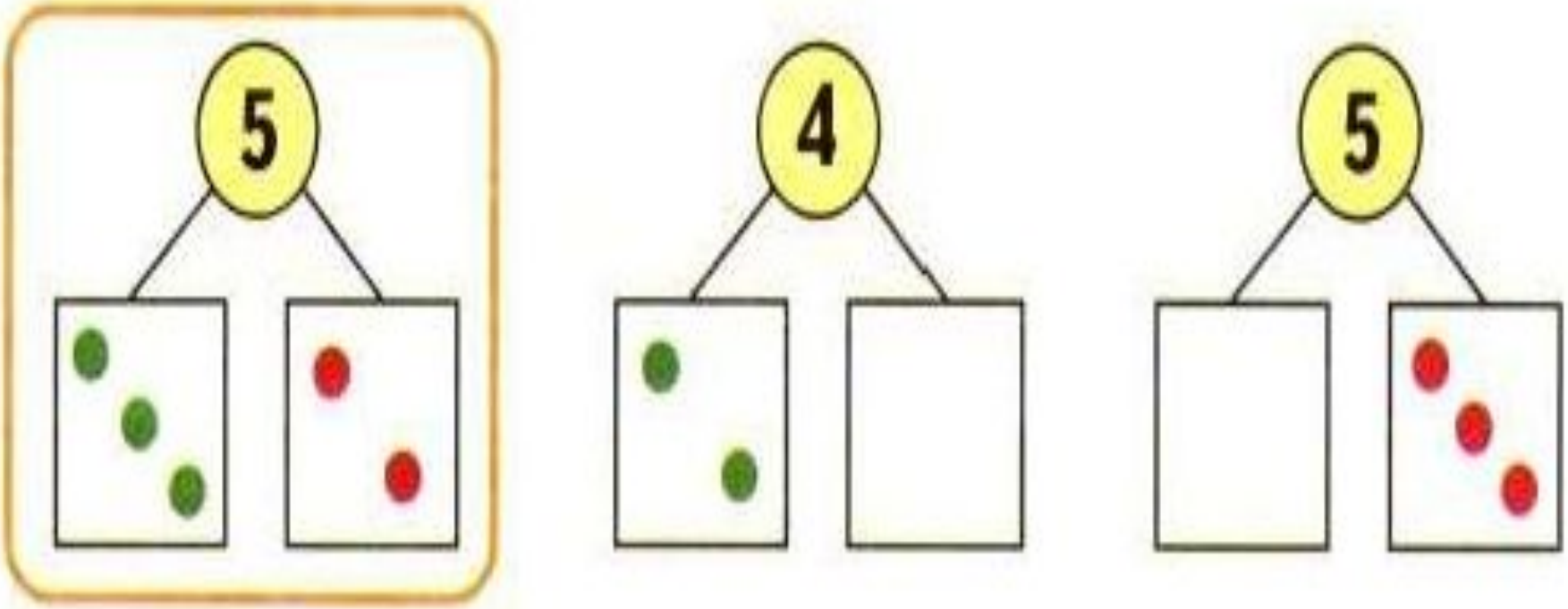

Обведи по одной те фигуры, про которые можно сказать, что их больше двух.

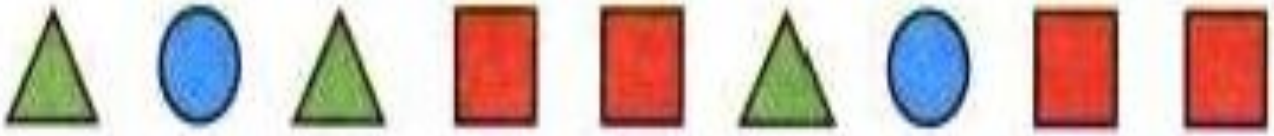

С.14

Сколько всего фигур на каждом рисунке ко-
раблика?

Запиши в окошки нужные числа.

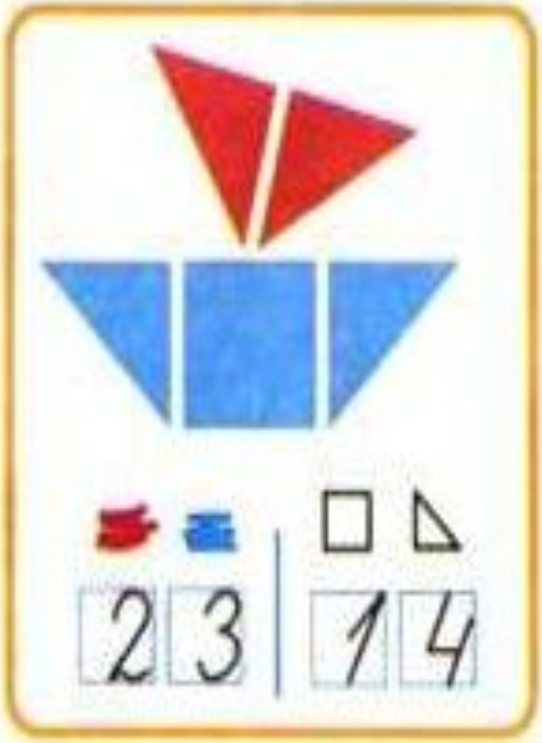

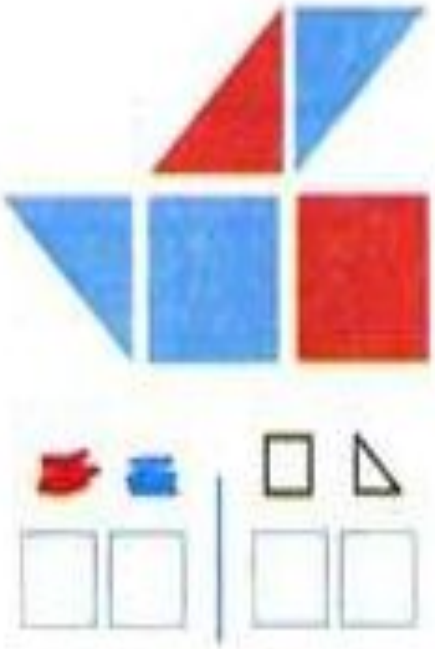

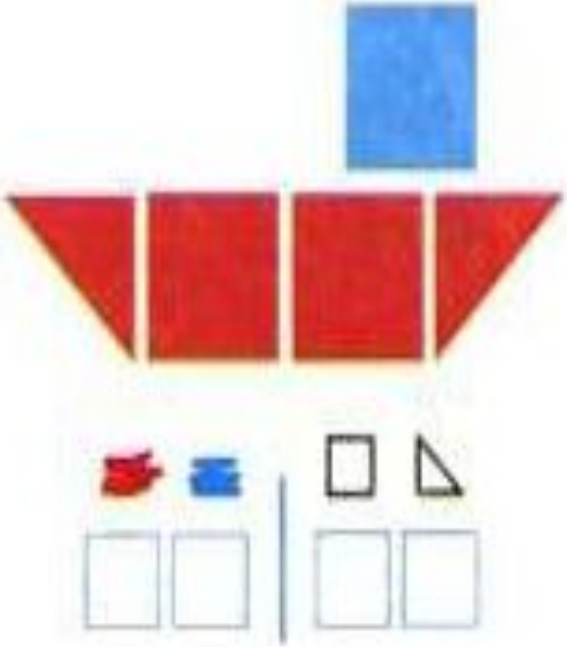

Для каждого рисунка найди свою схему и запись.

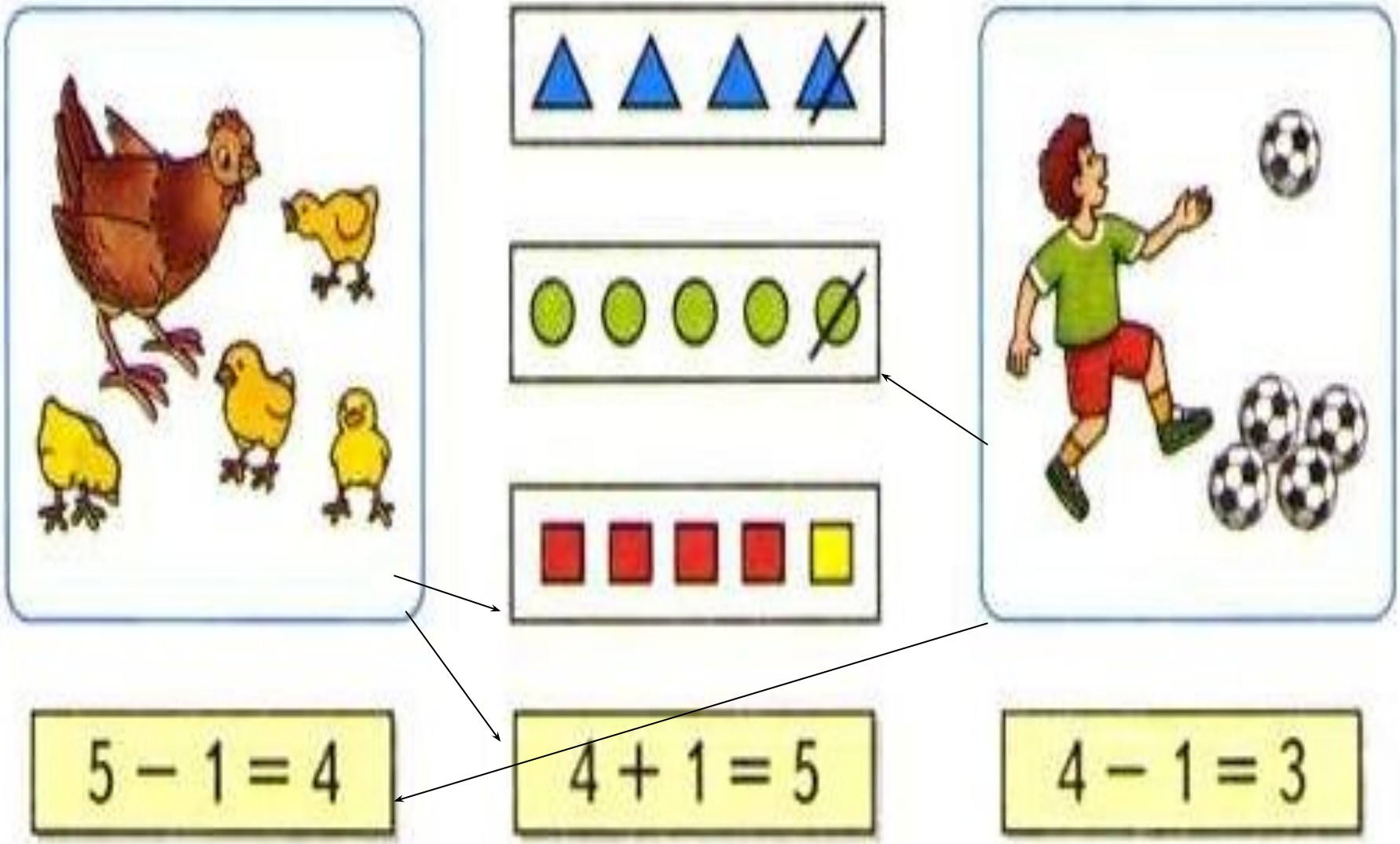

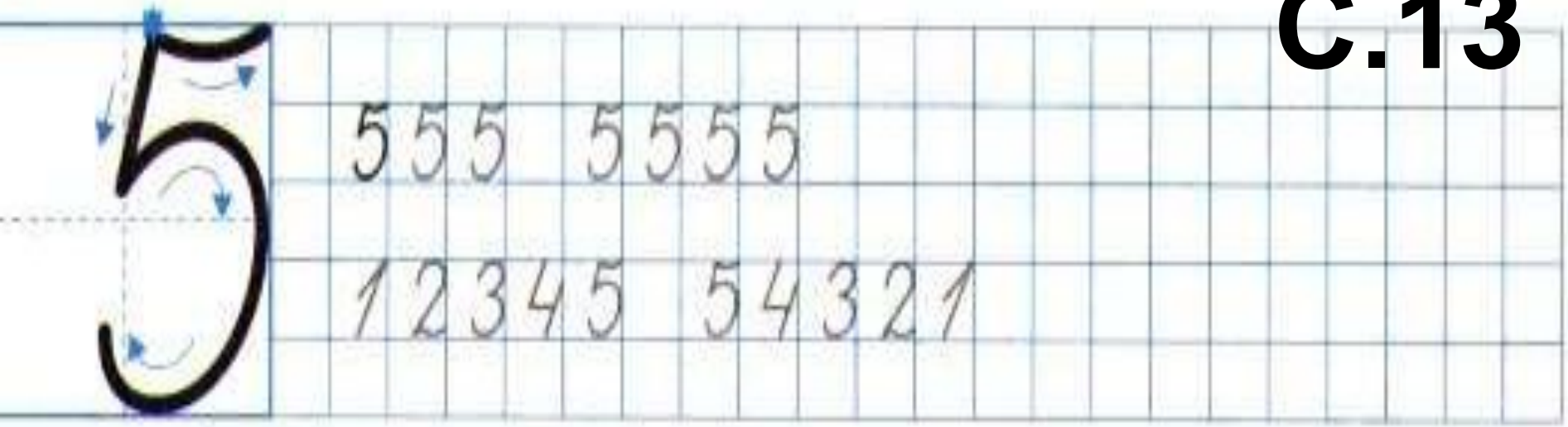
555 5555
12345 54321

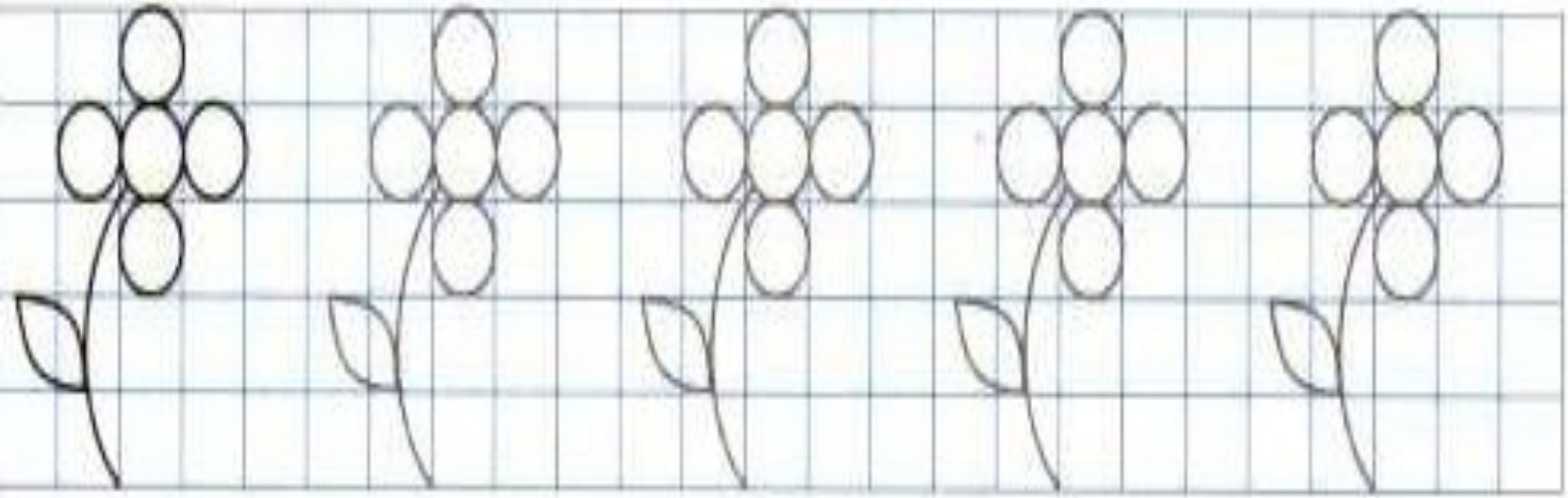

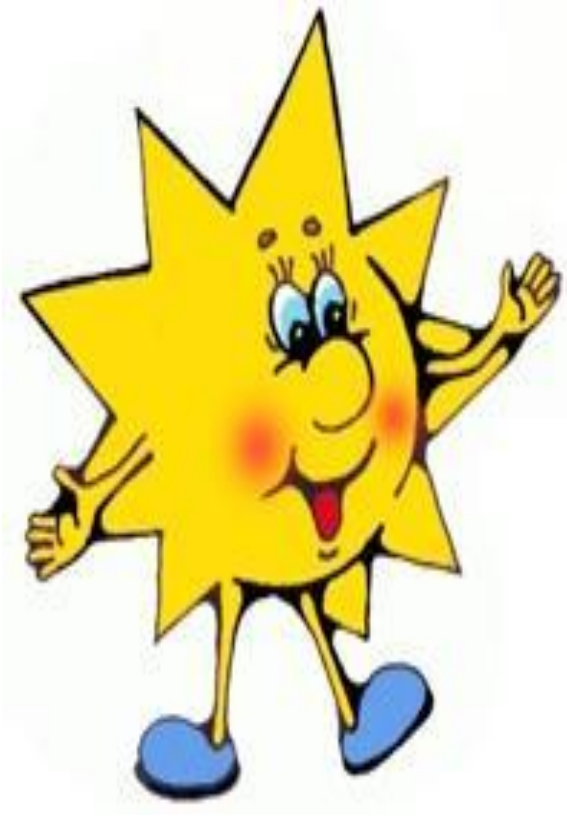

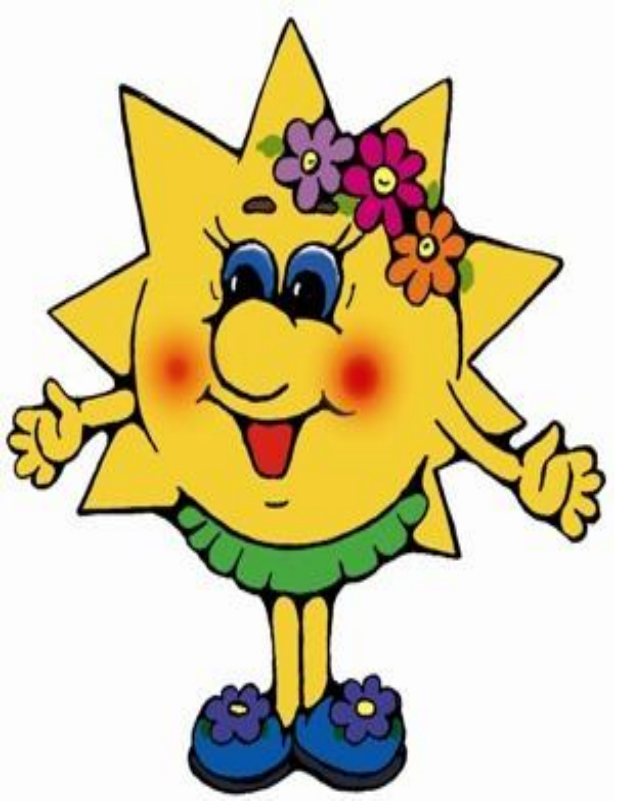

Работа в парах

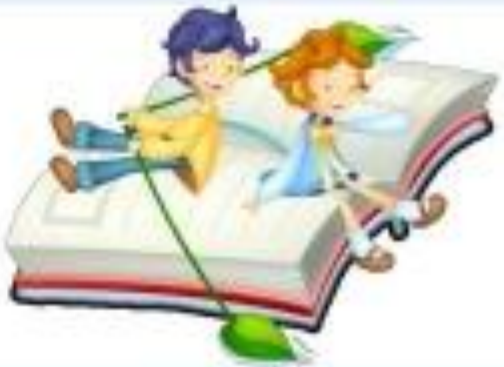

Работать должны **оба**.

Один говорит другой **слушает**.

Своё несогласие высказывай **вежливо**.

Если не понял, **переспроси**.

- Составьте из 6 палочек 2 треугольника.

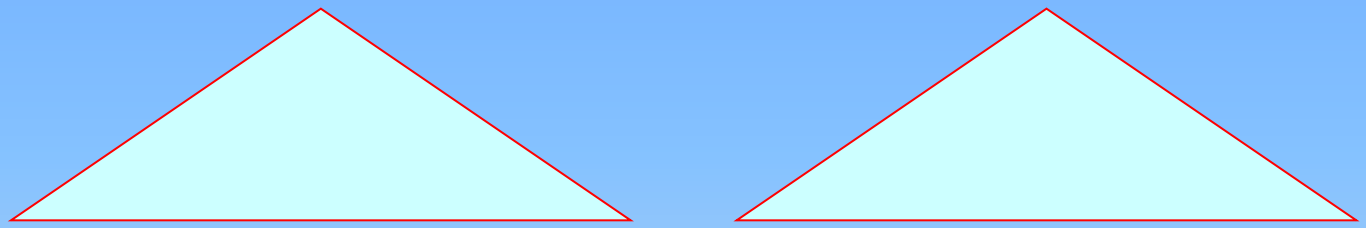

- Теперь догадайтесь, как составить 2 треугольника из 5 палочек.

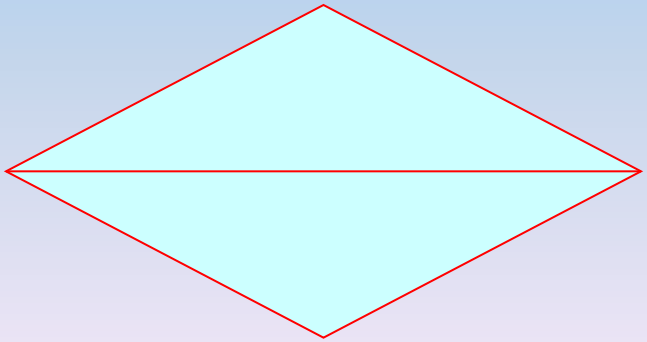

Что мы узнали?
Что повторили?

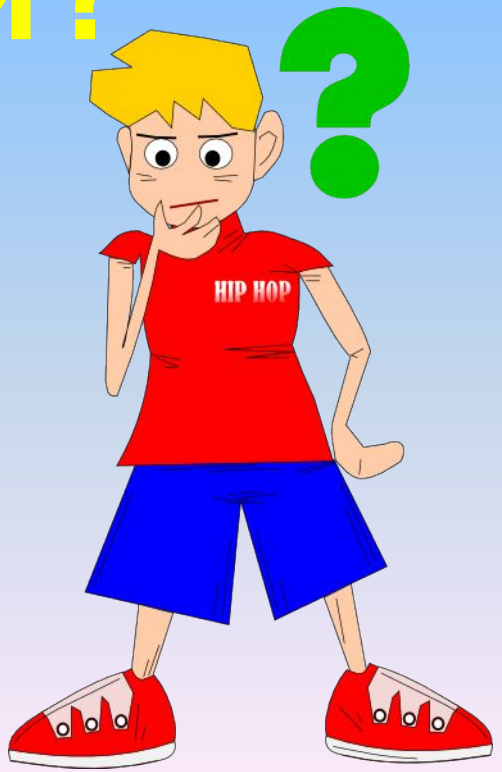

Оцени свою работу на уроке.

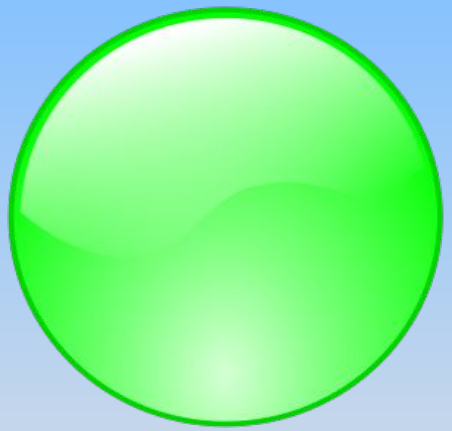

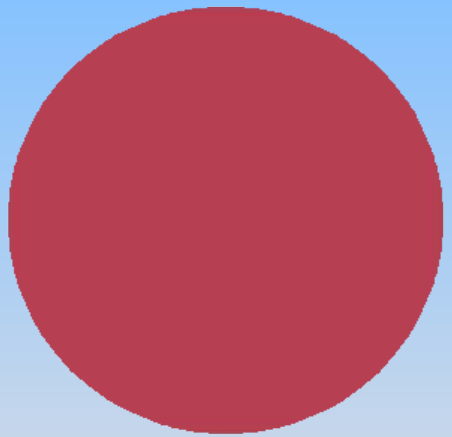

Наше настроение

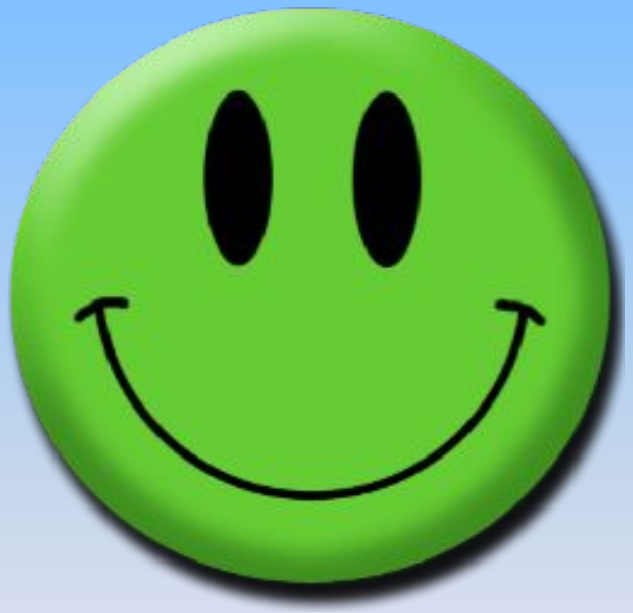

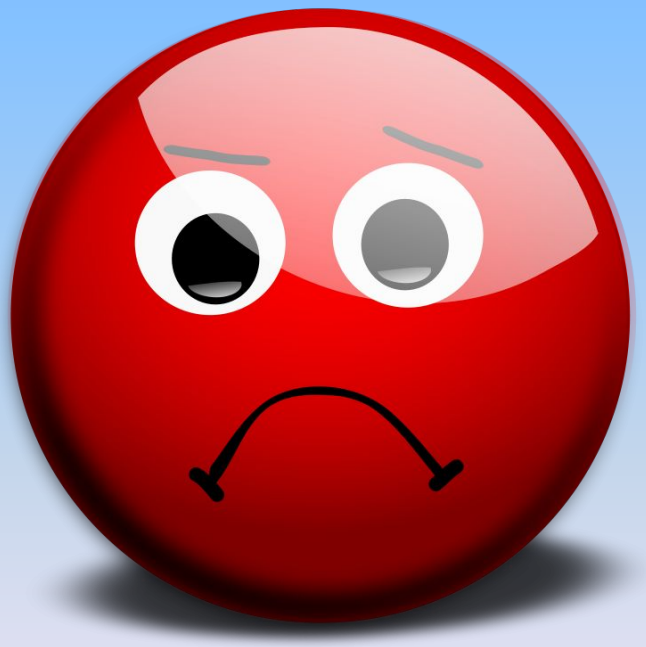