21 октября,

2014 год,

вторник.

1. Запиши число, которое при счете называют перед числом 8.

2. Нарисуй столько вишенок, сколько указывает цифра 5.

3. Выбери верное равенство и запиши только его:

$4 - 1 = 2$ $6 - 1 = 5$

4. Выбери и запиши только те числа, которые больше, чем число 4:

3 4 6 5 2

1 2 3 4 5 6 7 8 9 10

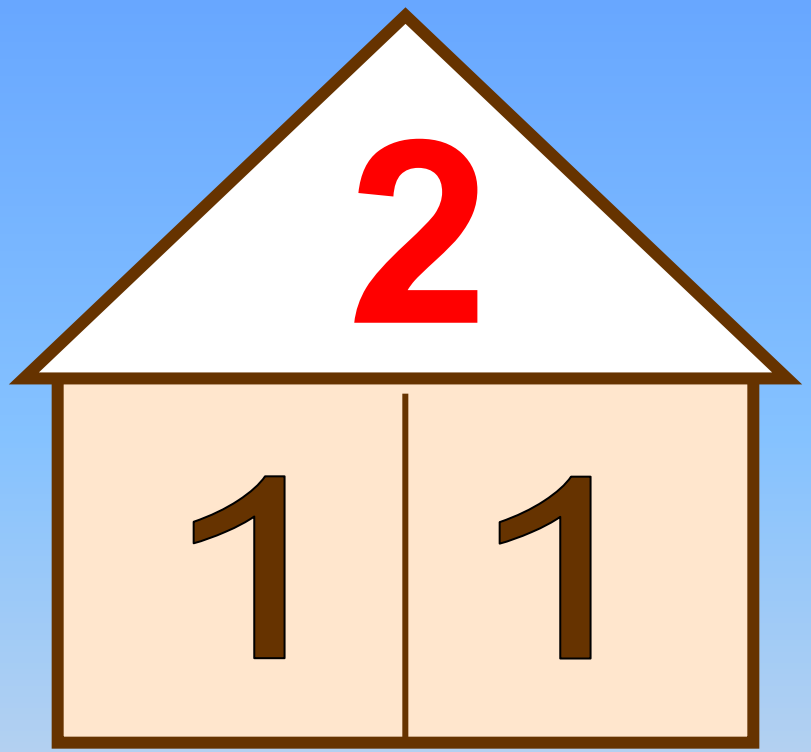
2
1
1

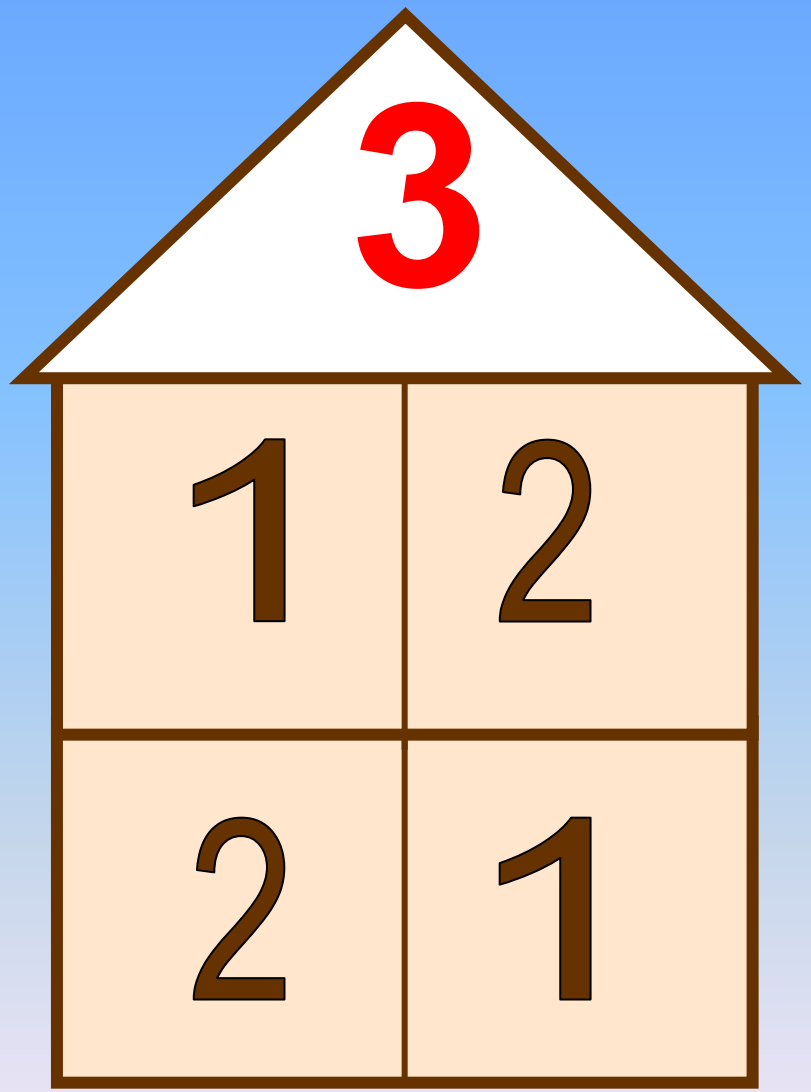
3
1
2
2
1

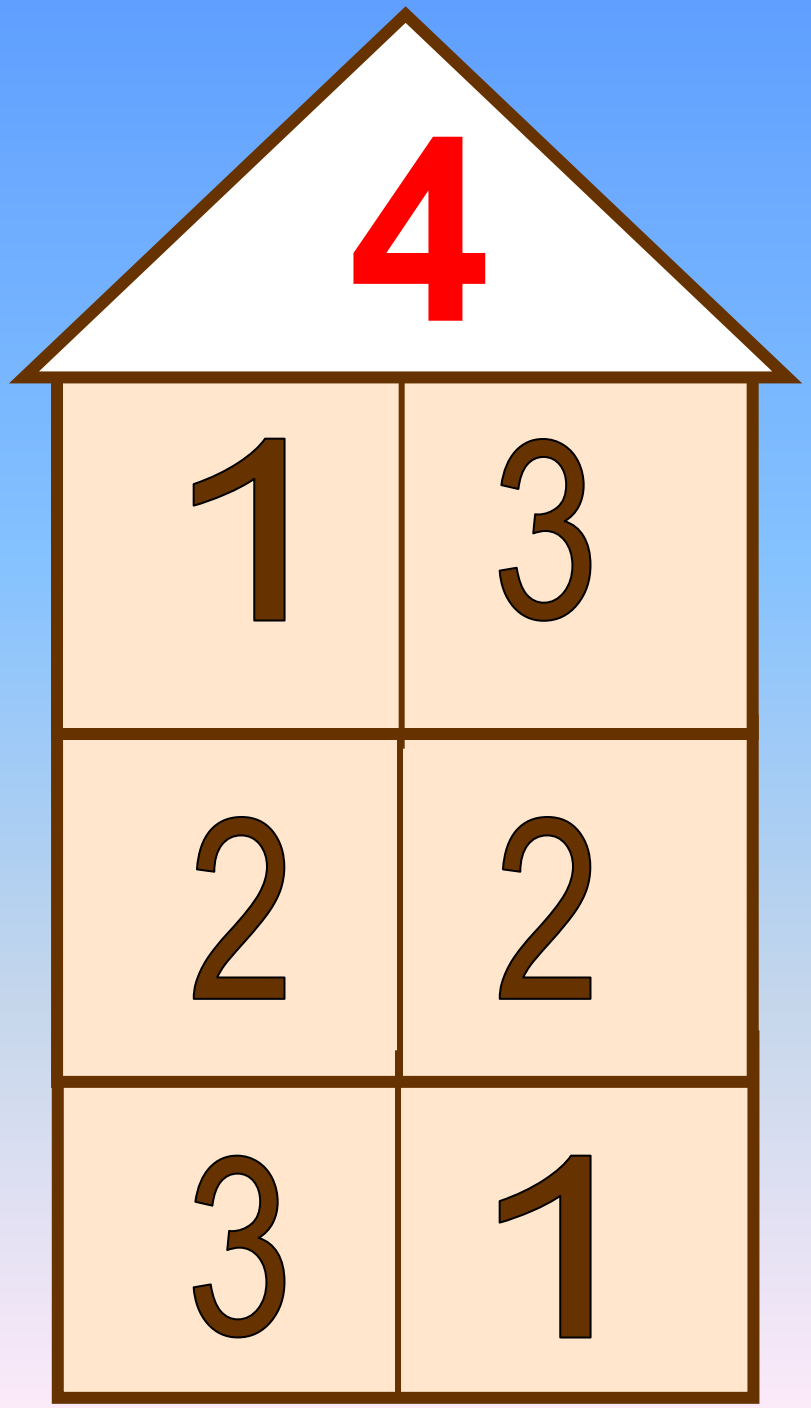
4
1
3
2
2
3
1

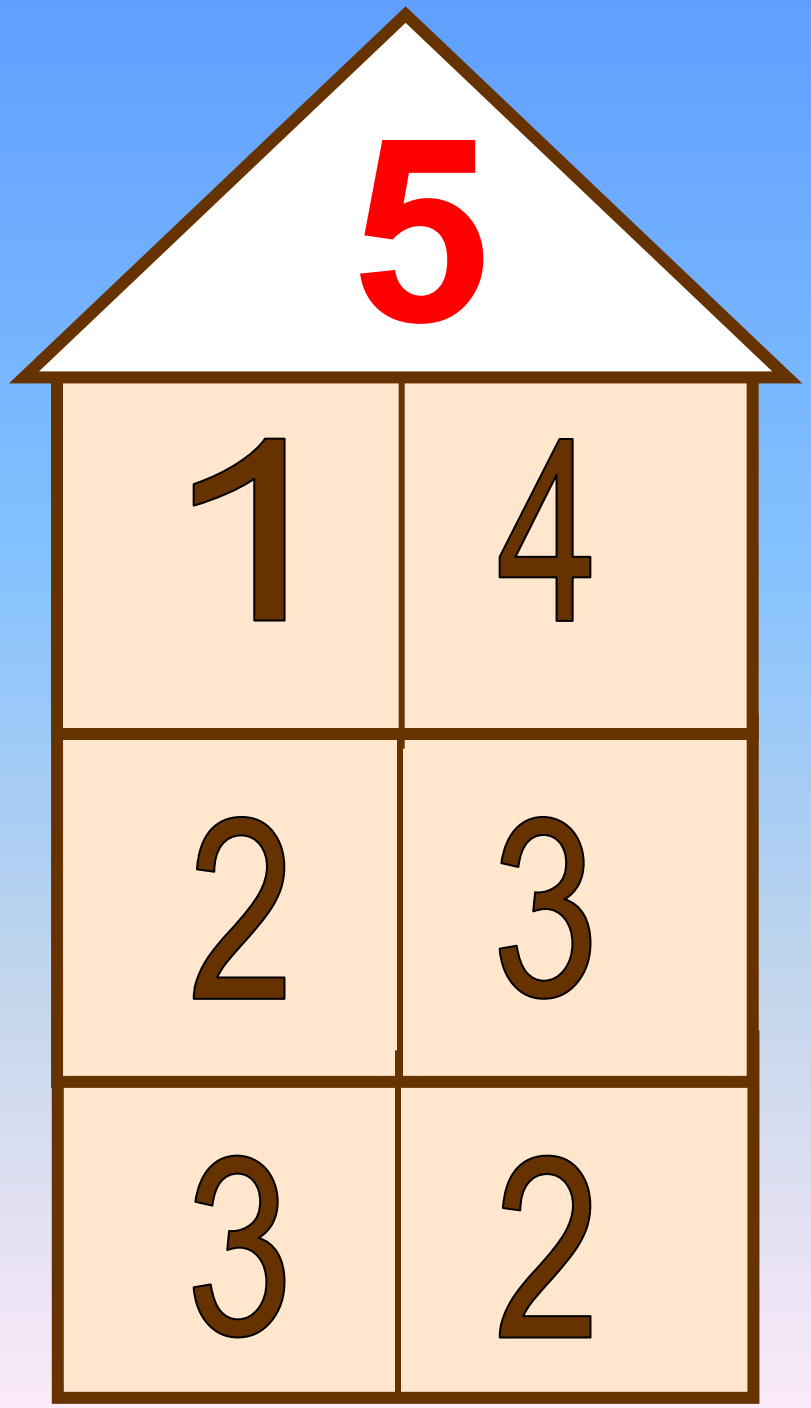
5
1
4
2
3
3
2

Число шесть.

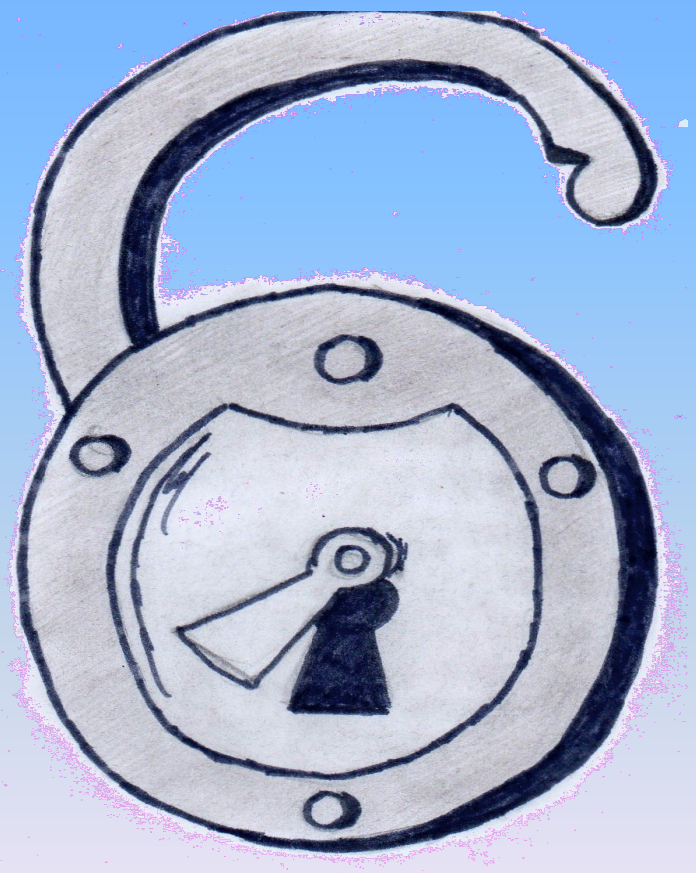

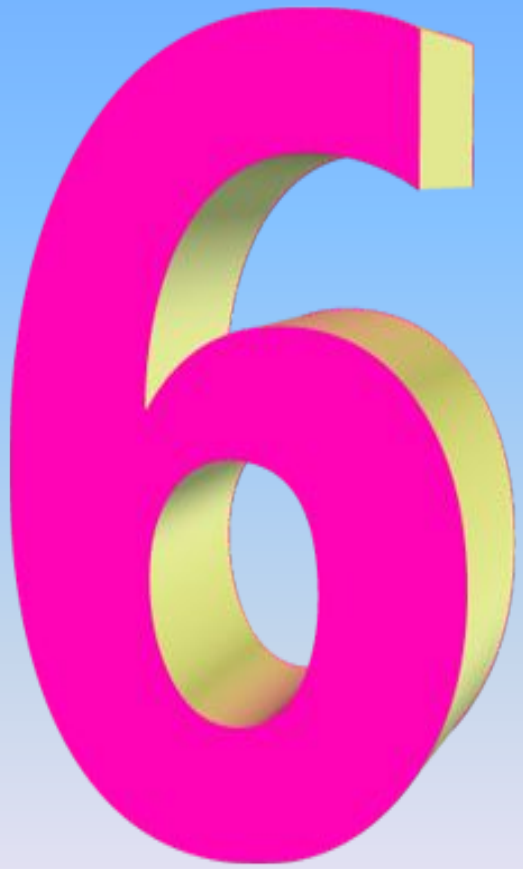

Цифра 6.

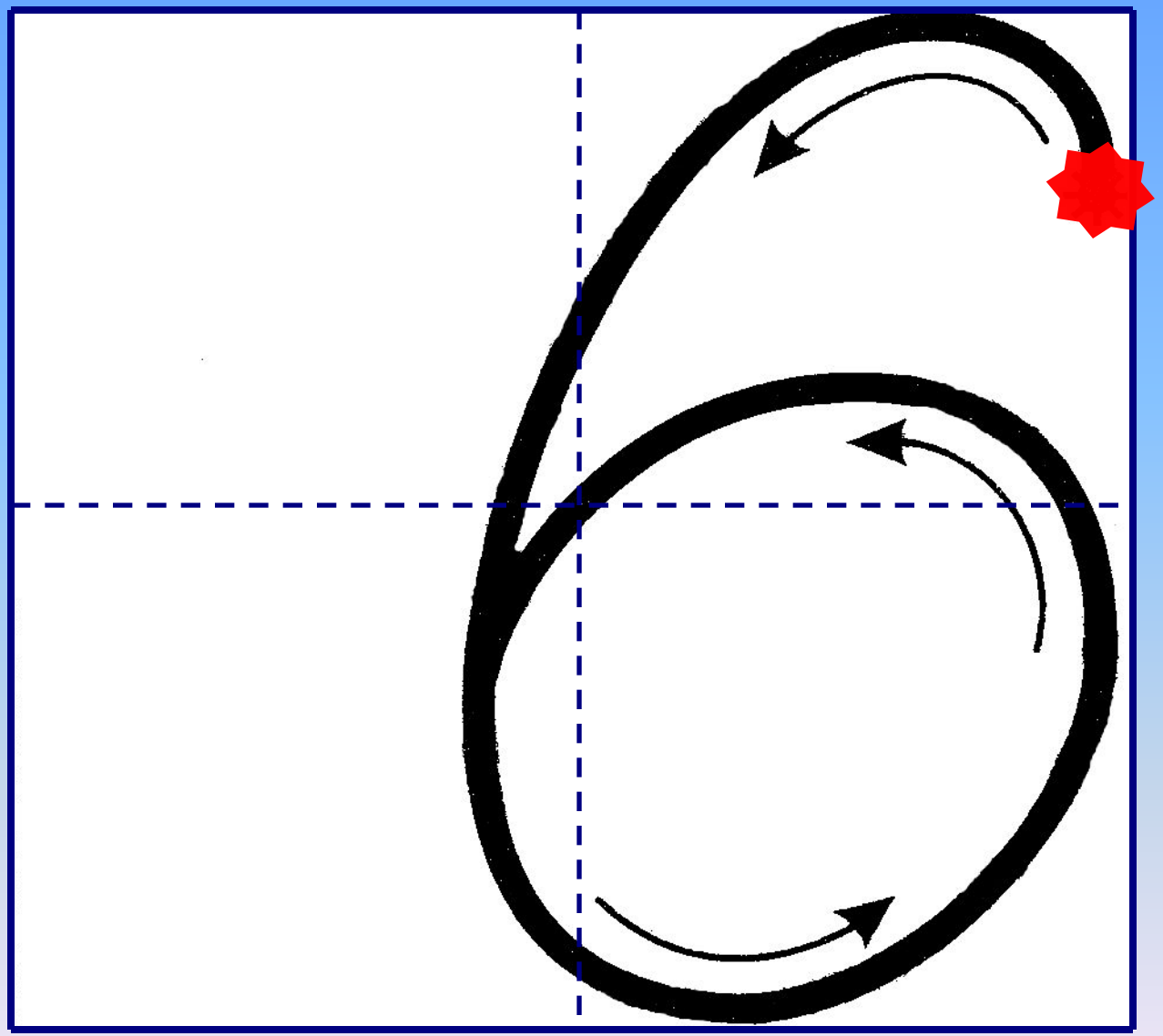

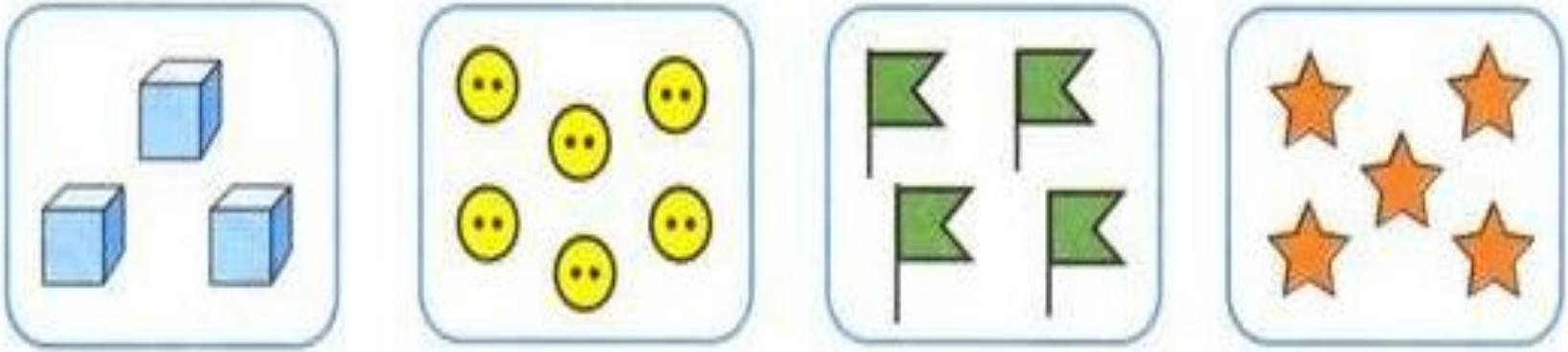

Цифра шесть — дверной замочек:

Сверху крюк, внизу кружочек.

1 2 3 4 5 6

2 3

2

1 3 1 4

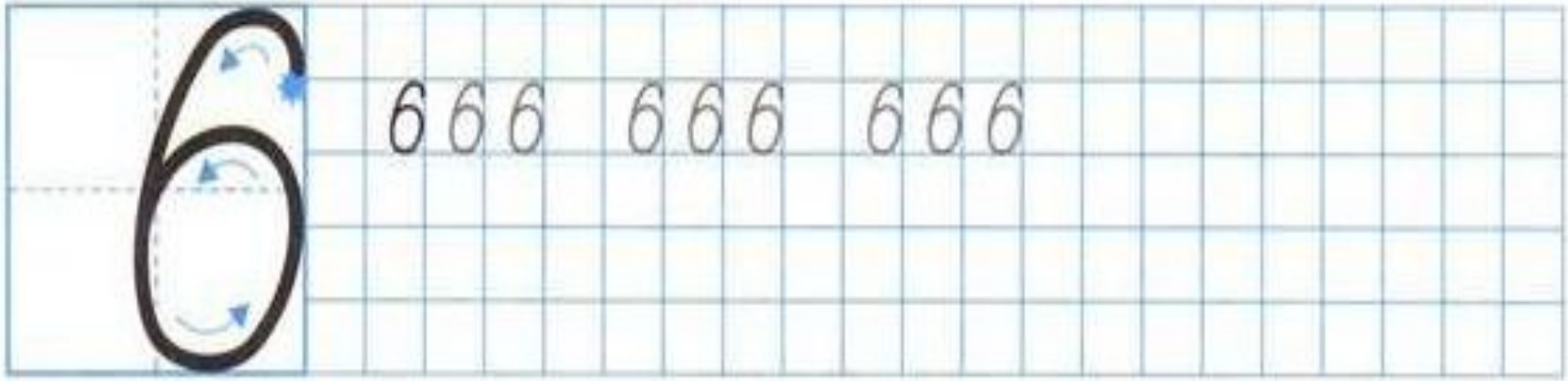

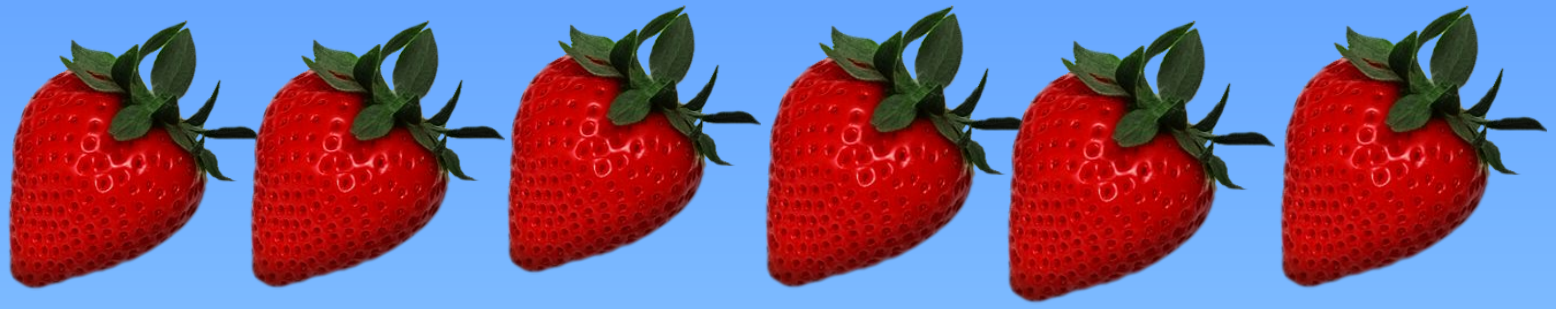

5+1=6

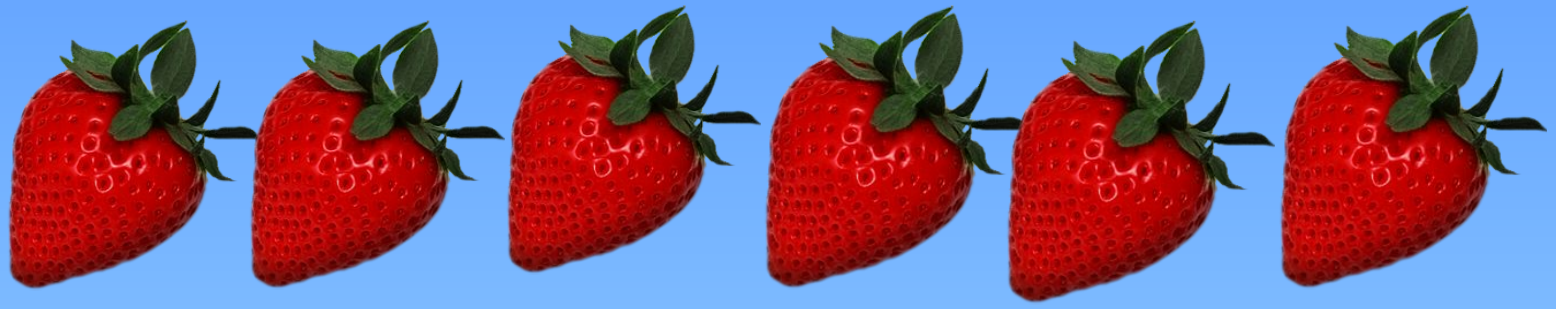

1+5=6

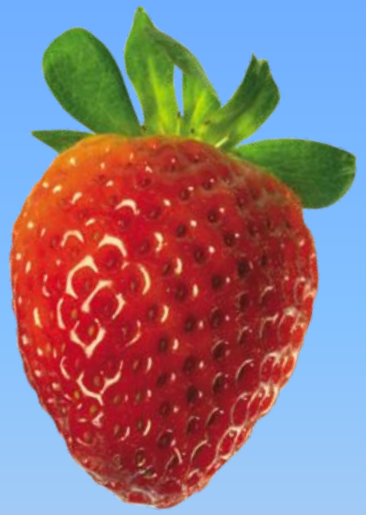

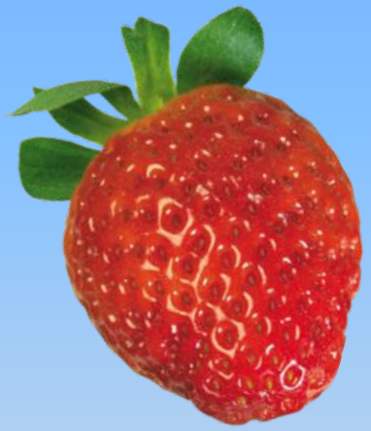

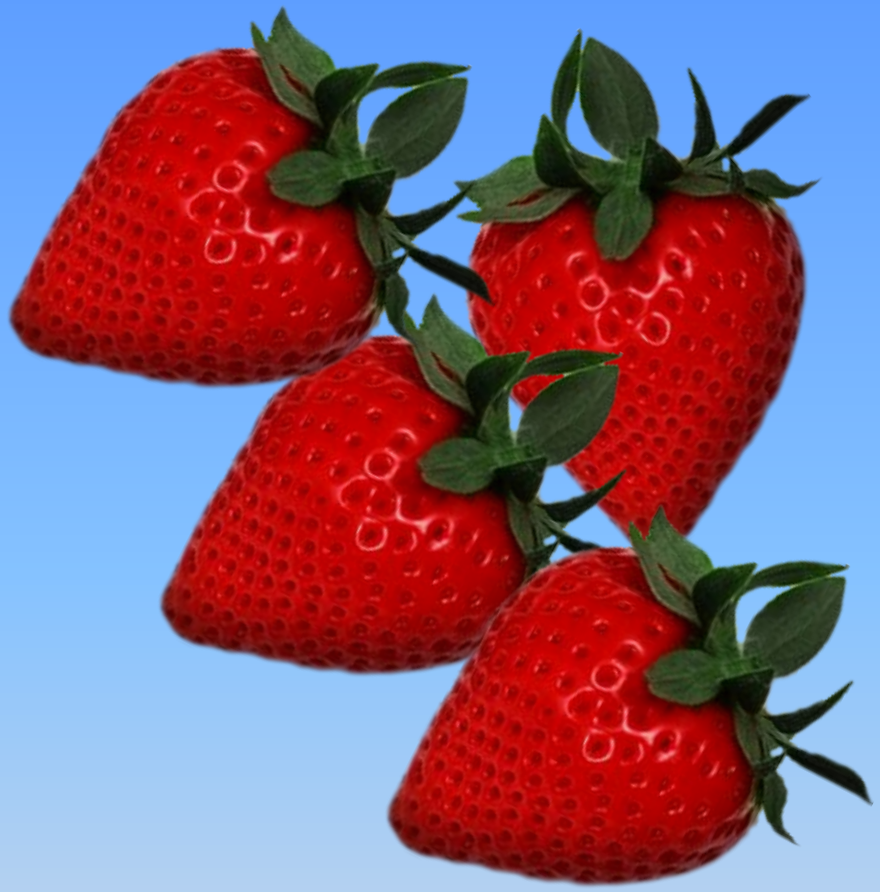

2+4=6

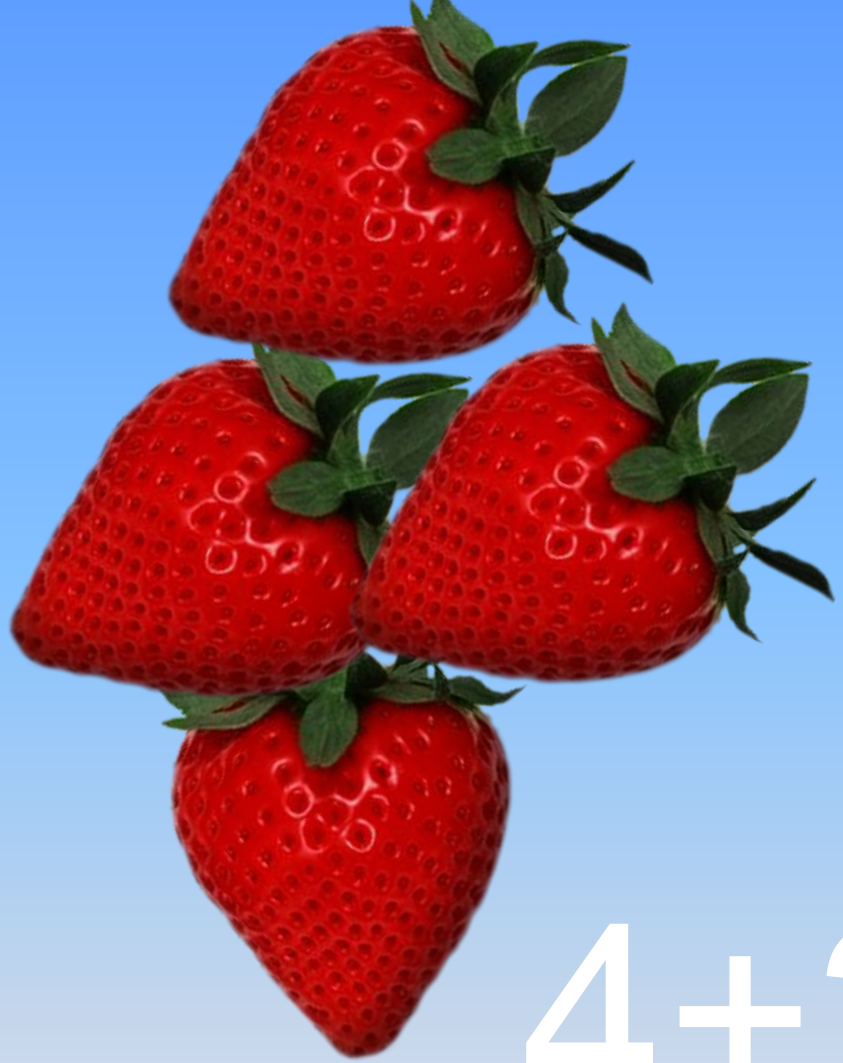

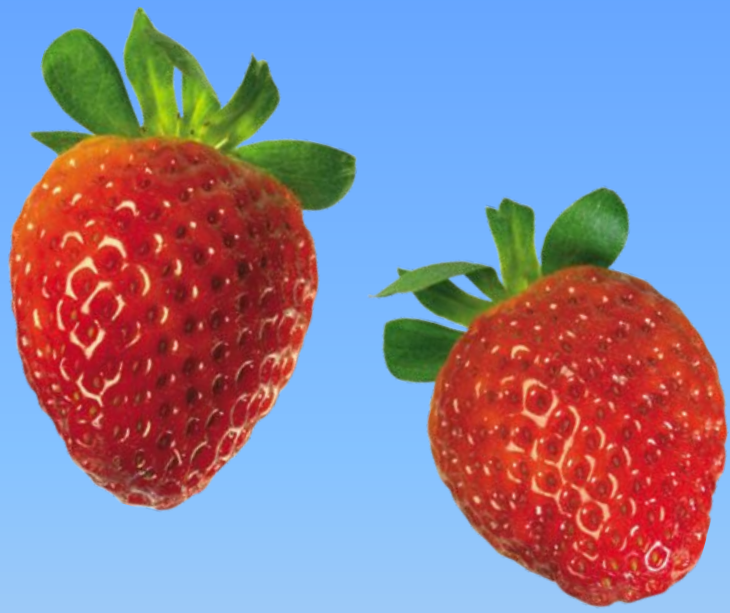

4+2=6

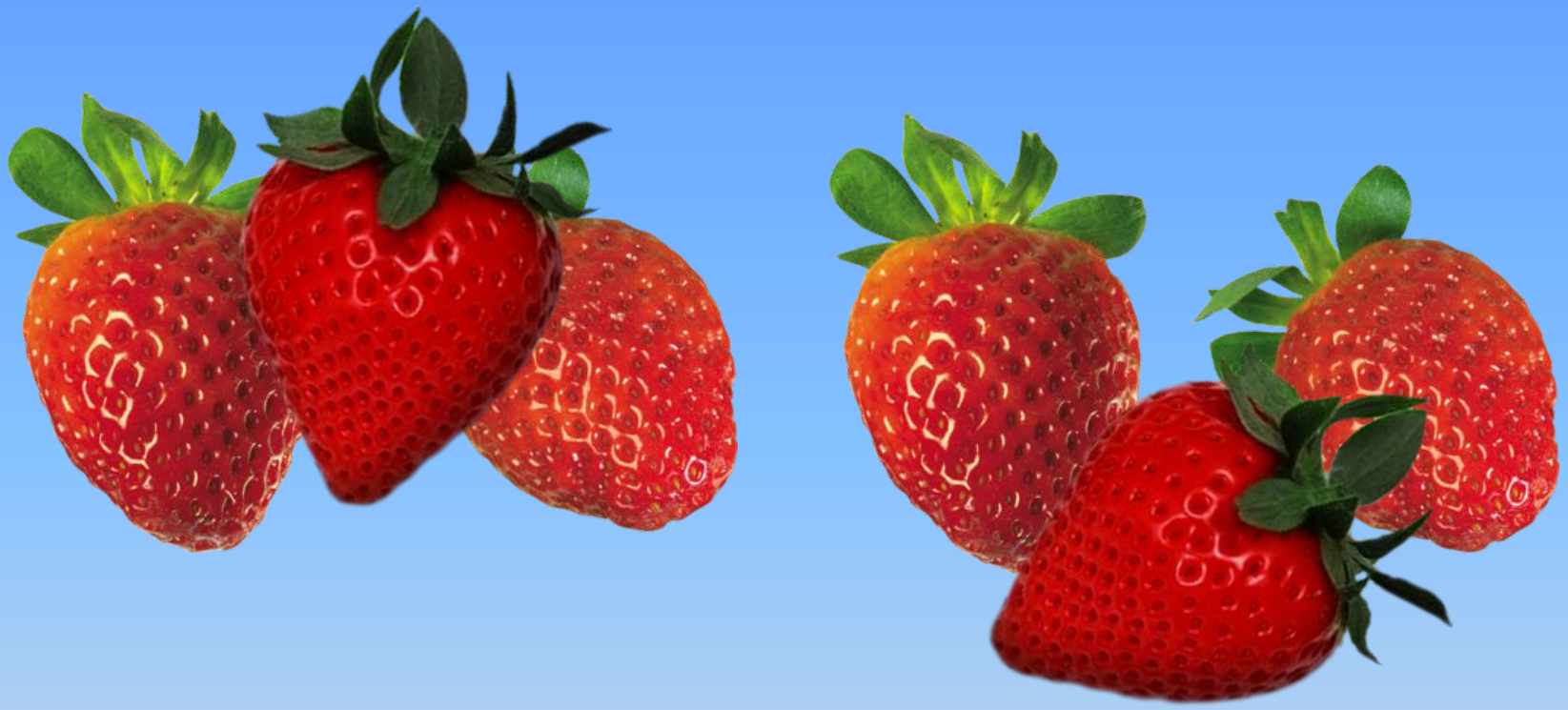

3+3=6

6

1	5
2	4
3	3

1+5=6
5+1=6

2+4=6
4+2=6

3+3=6

6-1=5
6-5=1

6-2=4
6-4=2

6-3=3

Отдыхай-ка

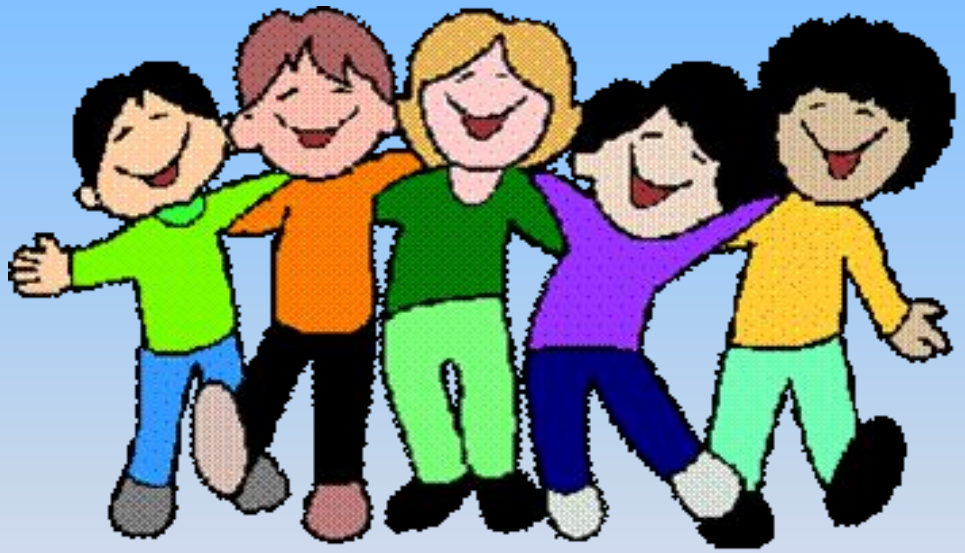

Сравни числа. Поставь правильно знак

5 7

>

<

Нажми на знак

Сравни числа. Поставь правильно знак

6 3

>

<

Нажми на знак

Сравни числа. Поставь правильно знак

8 9

>

<

Нажми на знак

Сравни числа. Поставь правильно знак

7 5

>

<

Нажми на знак

Сравни числа. Поставь правильно знак

2 4

>

<

Нажми на знак

6

1	5
2	4
3	3

1+5=6
5+1=6

2+4=6
4+2=6

3+3=6

6-1=5
6-5=1

6-2=4
6-4=2

6-3=3

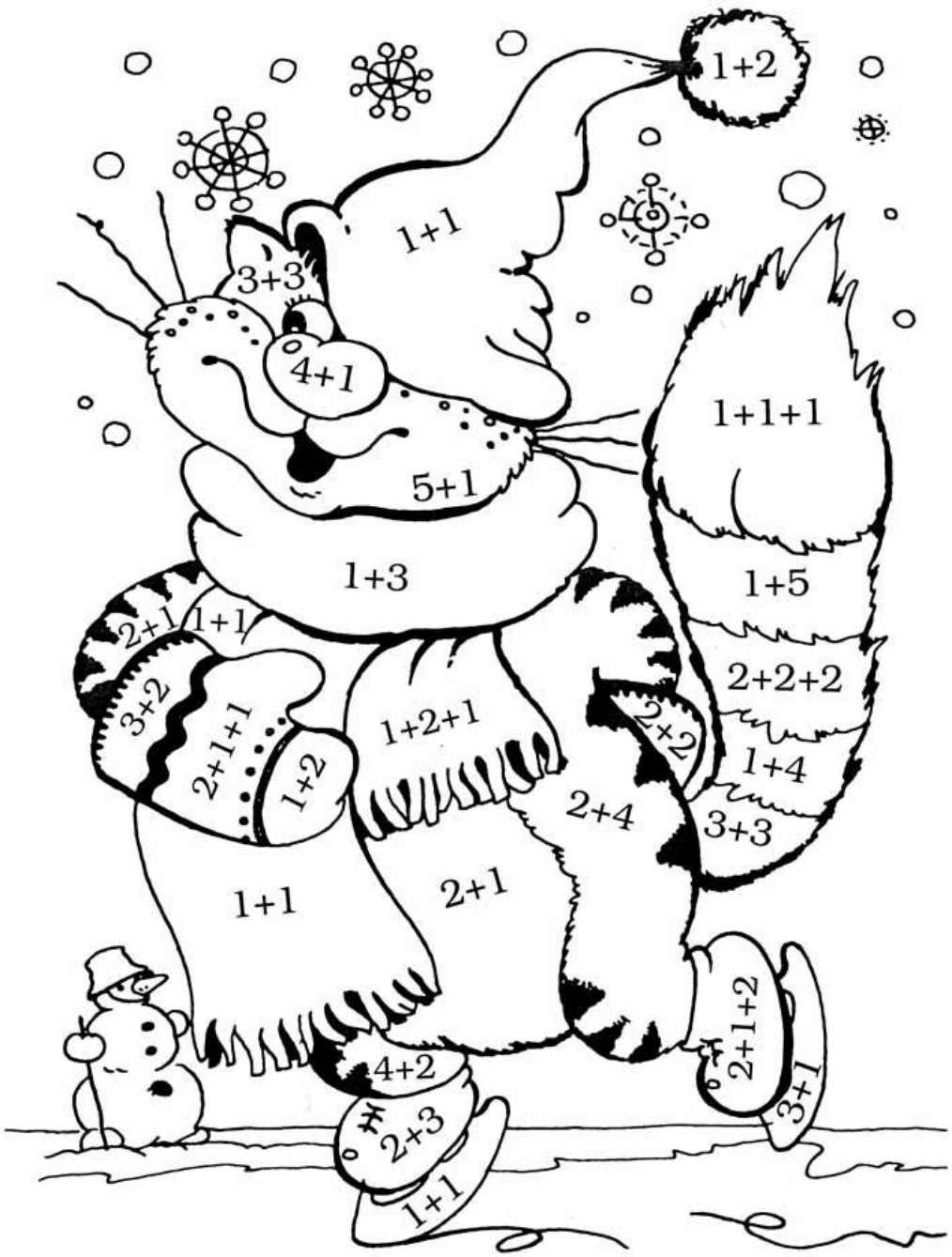

2 — голубой; 3 — жёлтый; 4 — салатовый; 5 — фиолетовый; 6 — оранжевый

Сосчитай все многоугольники

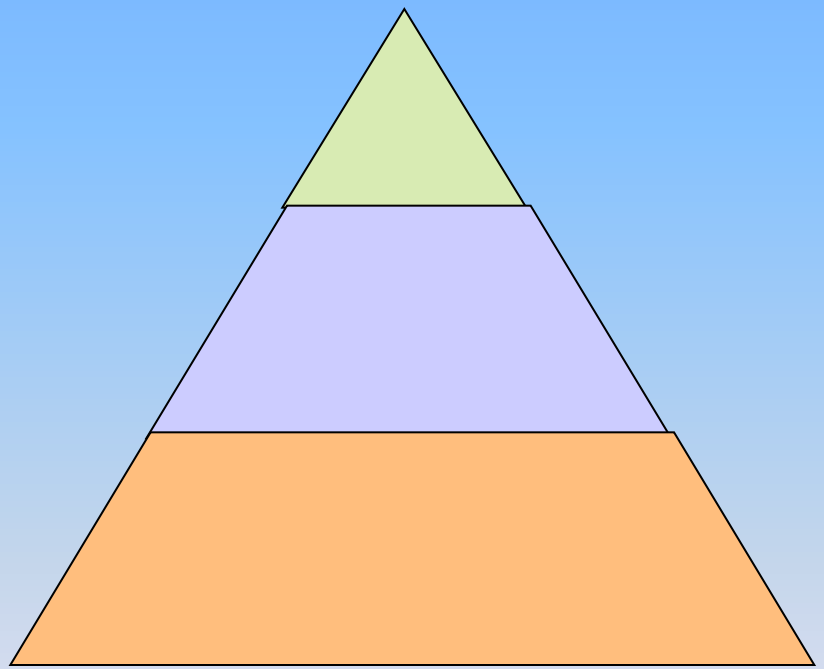

Что мы узнали?
Что повторили?

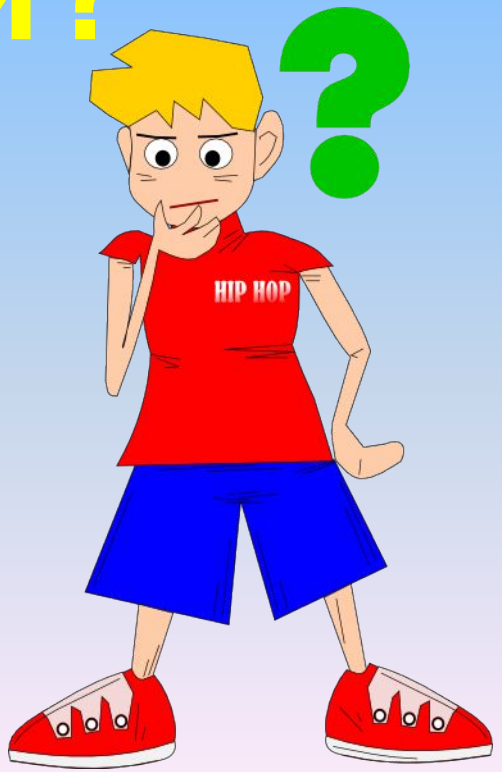

Оцени свою работу на уроке.

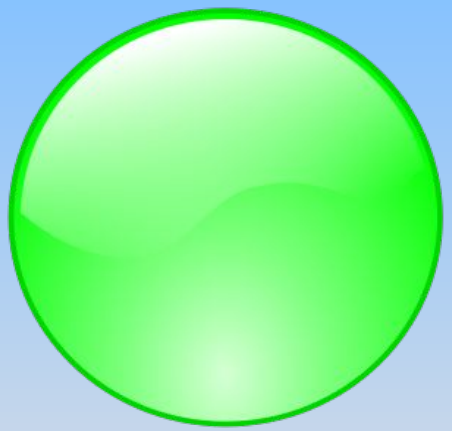

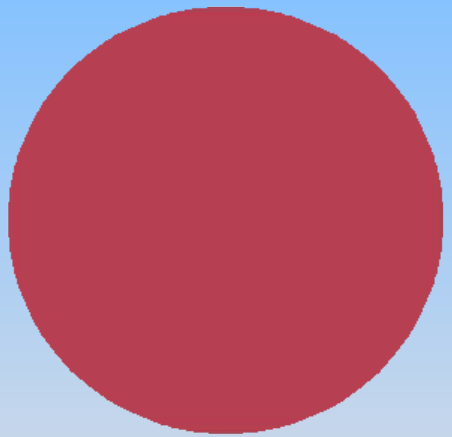

Наше настроение

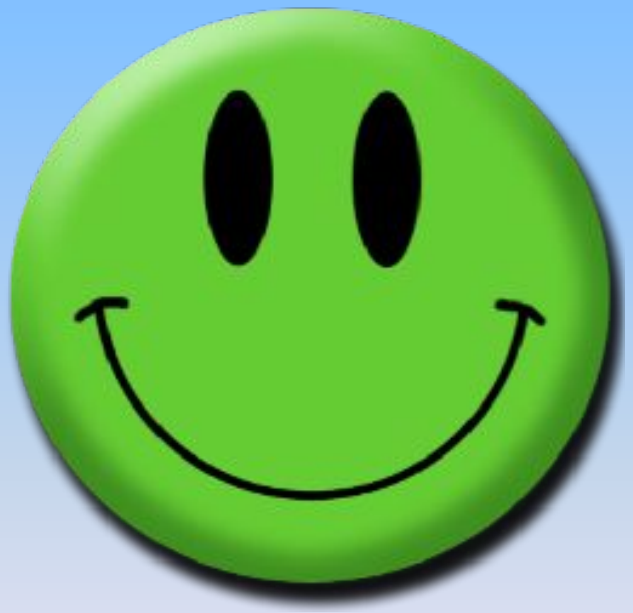

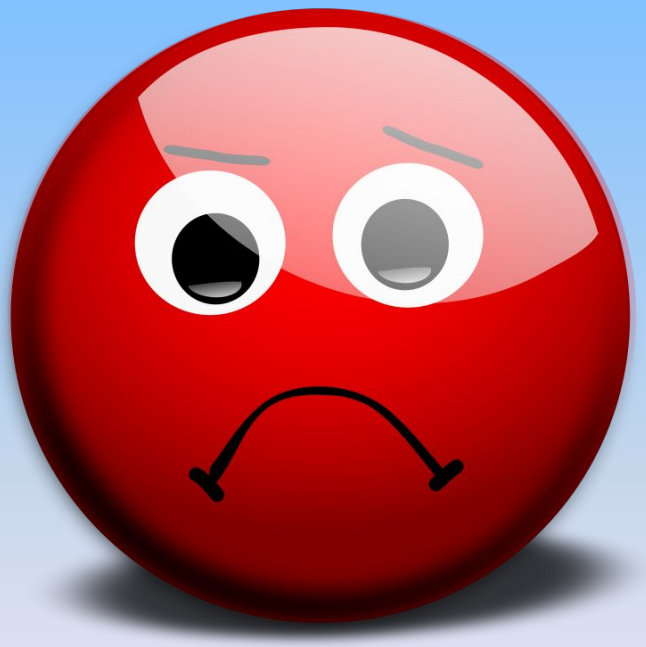