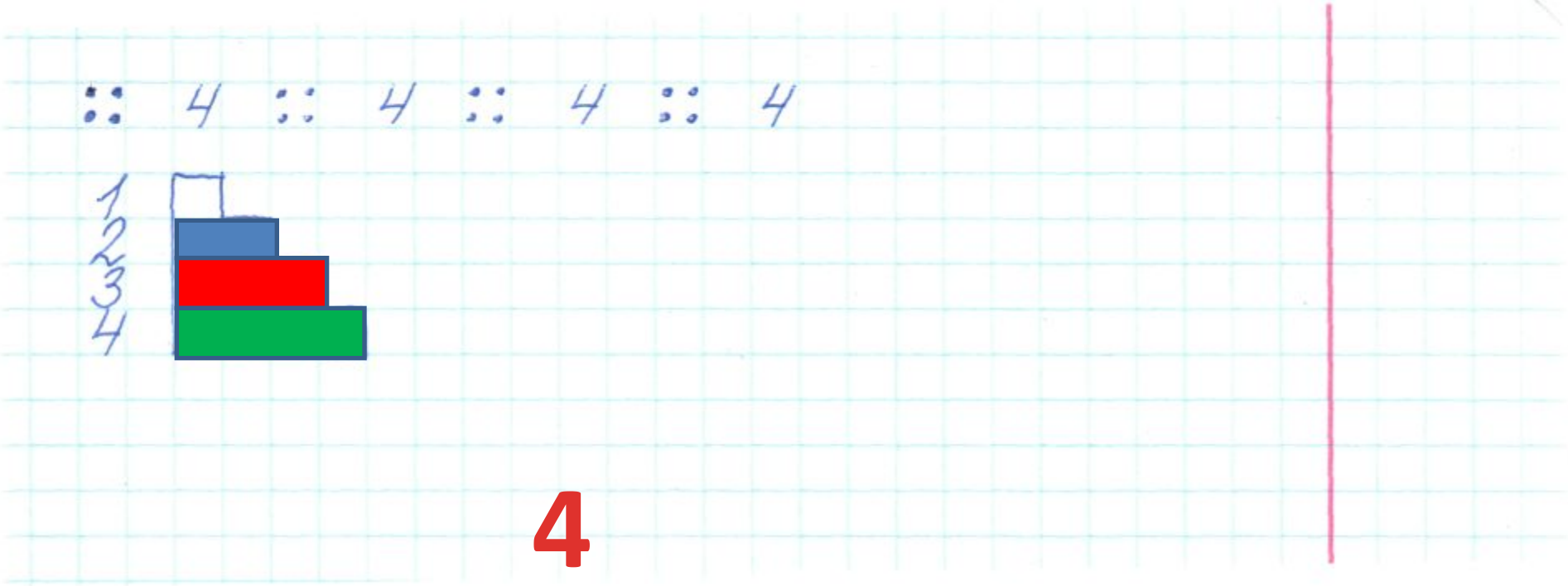


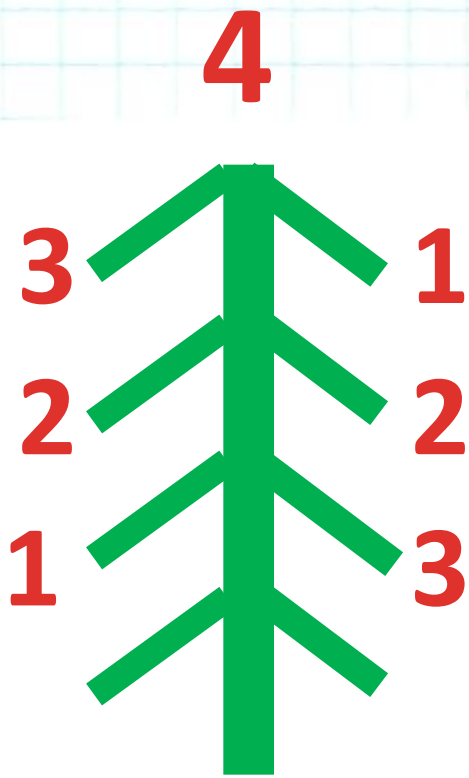


**3+1=1+3**

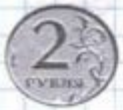


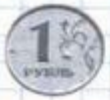


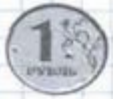


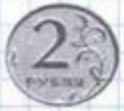


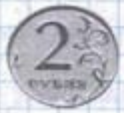


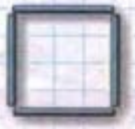

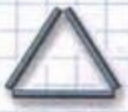

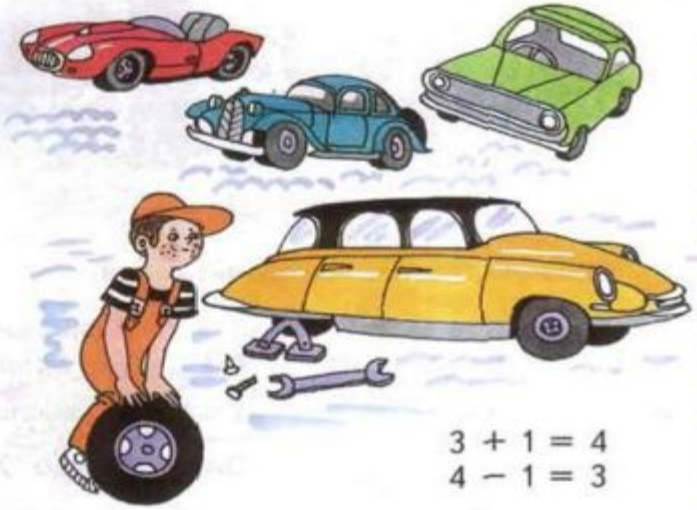

$3 + 1 = 4$
$4 - 1 = 3$

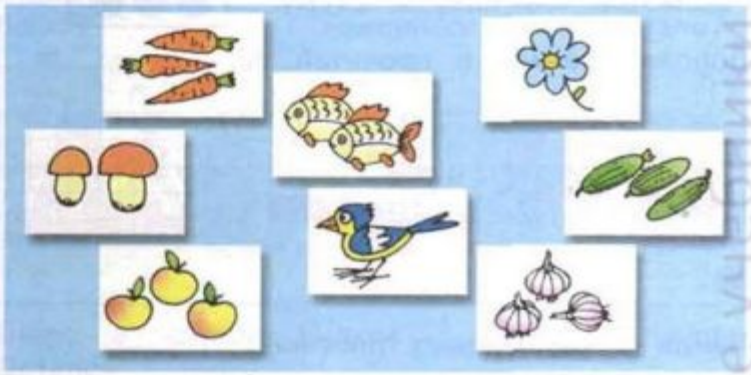

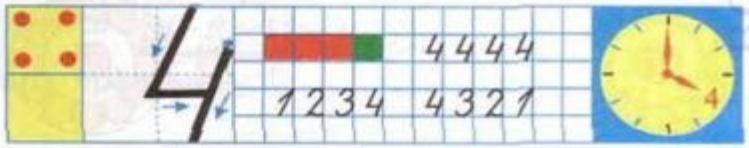

О чём можно сказать *один? два? три?*

все учебники на www.slovo.ws

1 2 3 **4**

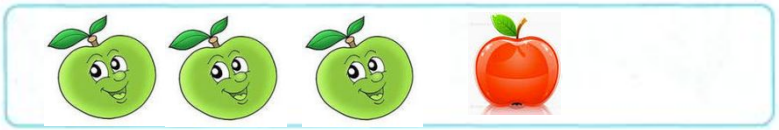

- Нарисуй 3 зелёных яблока, а красных яблок столько, чтобы всего на рисунке стало 4 яблока.

- Проследи, что меняется при переходе от одного рисунка к другому, и нарисуй фигуры в последней рамке.

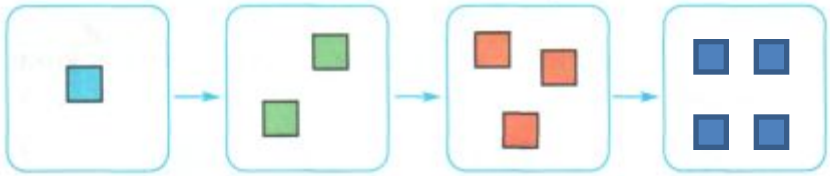

- Выбери для каждого рисунка свою запись.

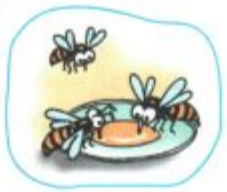

2 + 1 = 3

3 + 1 = 4

4 − 1 = 3

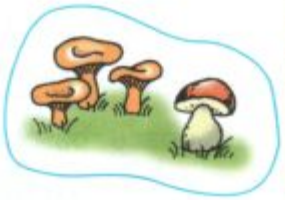

- 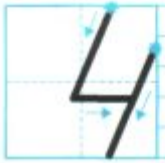

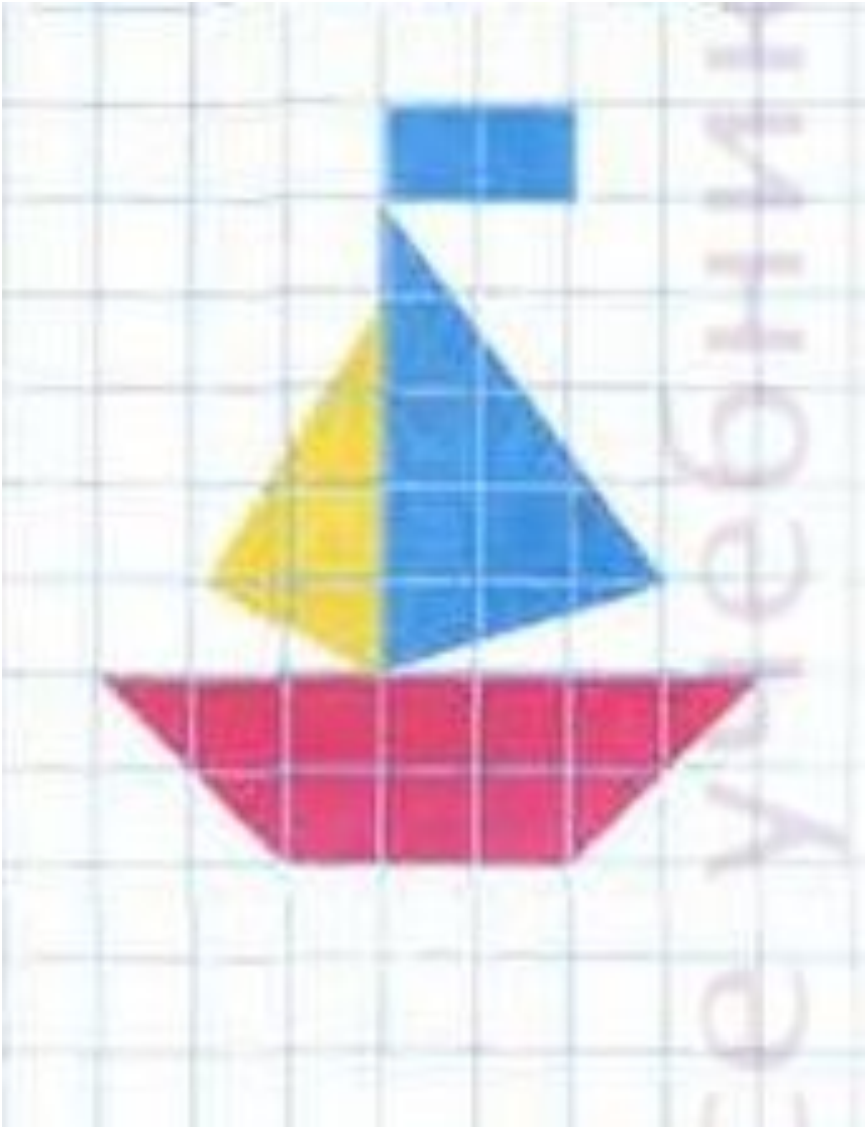

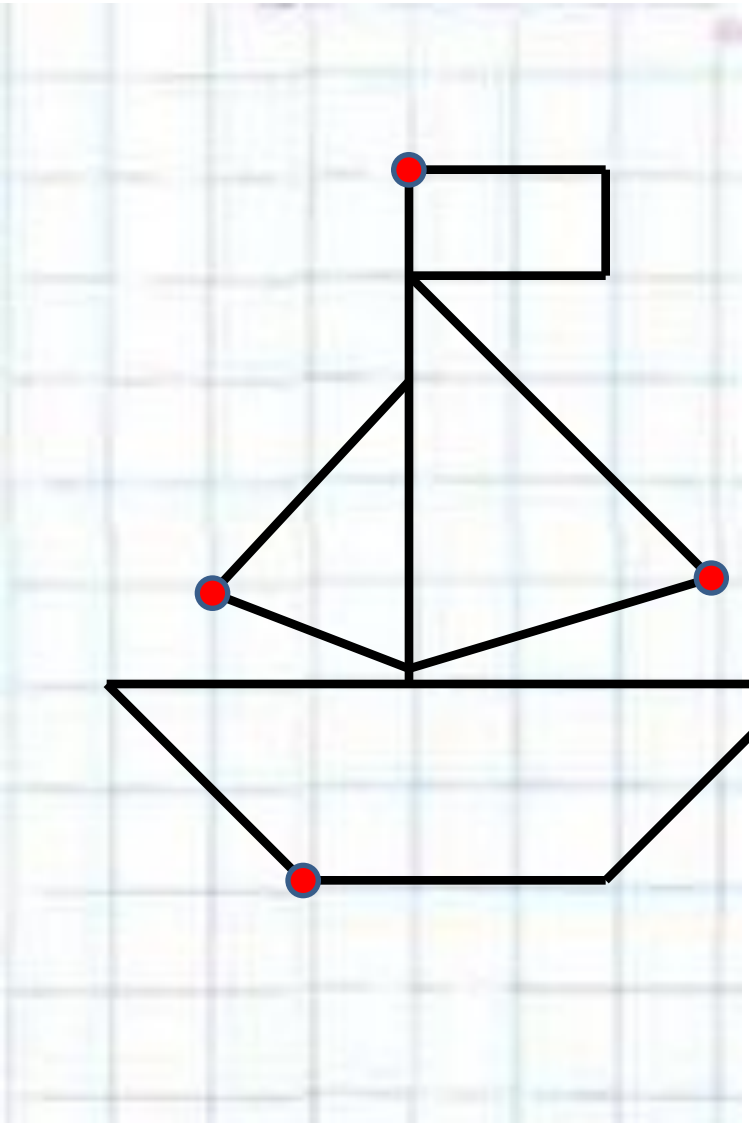

444 444 4444

1234 4321

# Спасибо за работу!