6 октября,

2014 год,

понедельник.

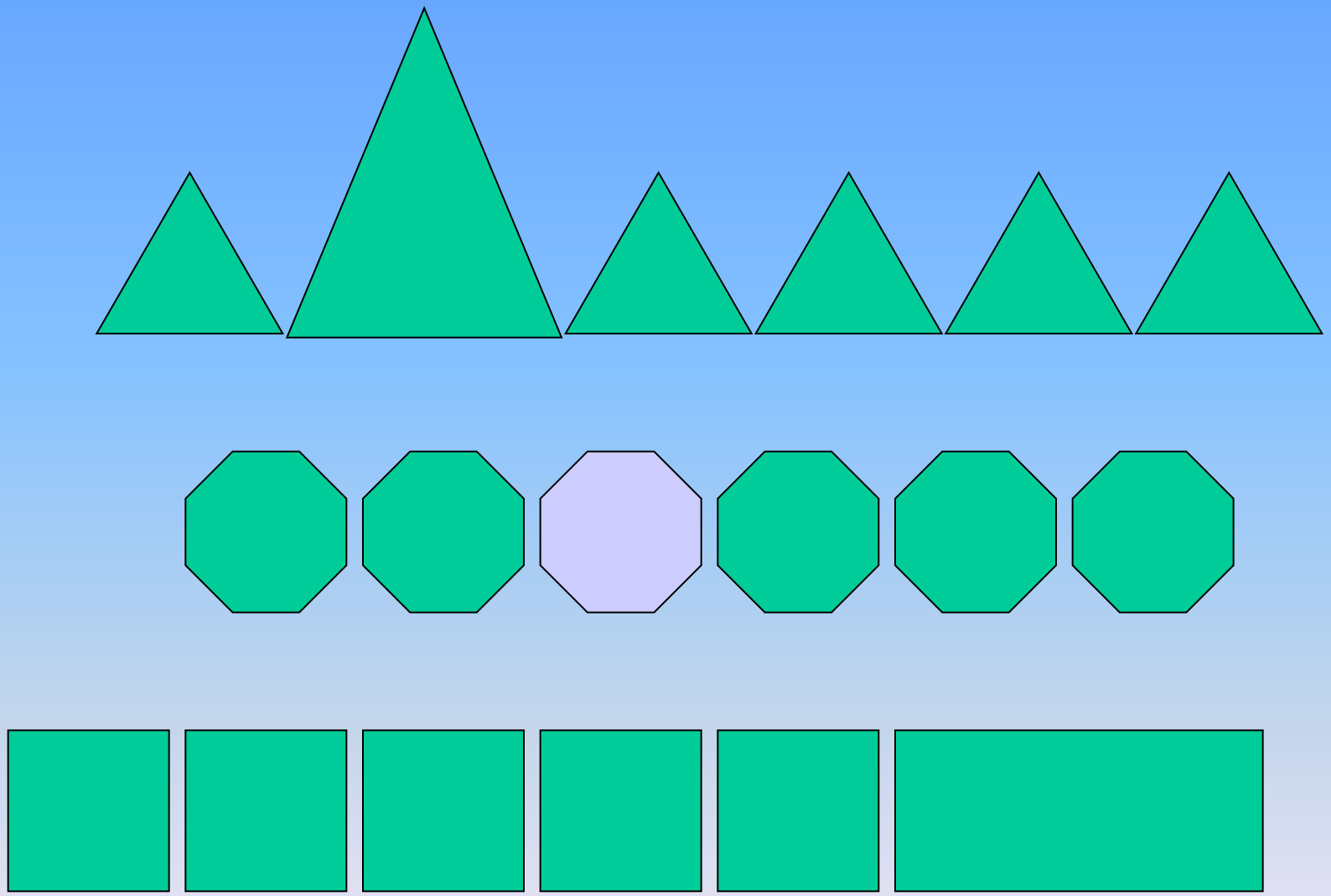

1 2 3 4 5 6 7 8 9 10

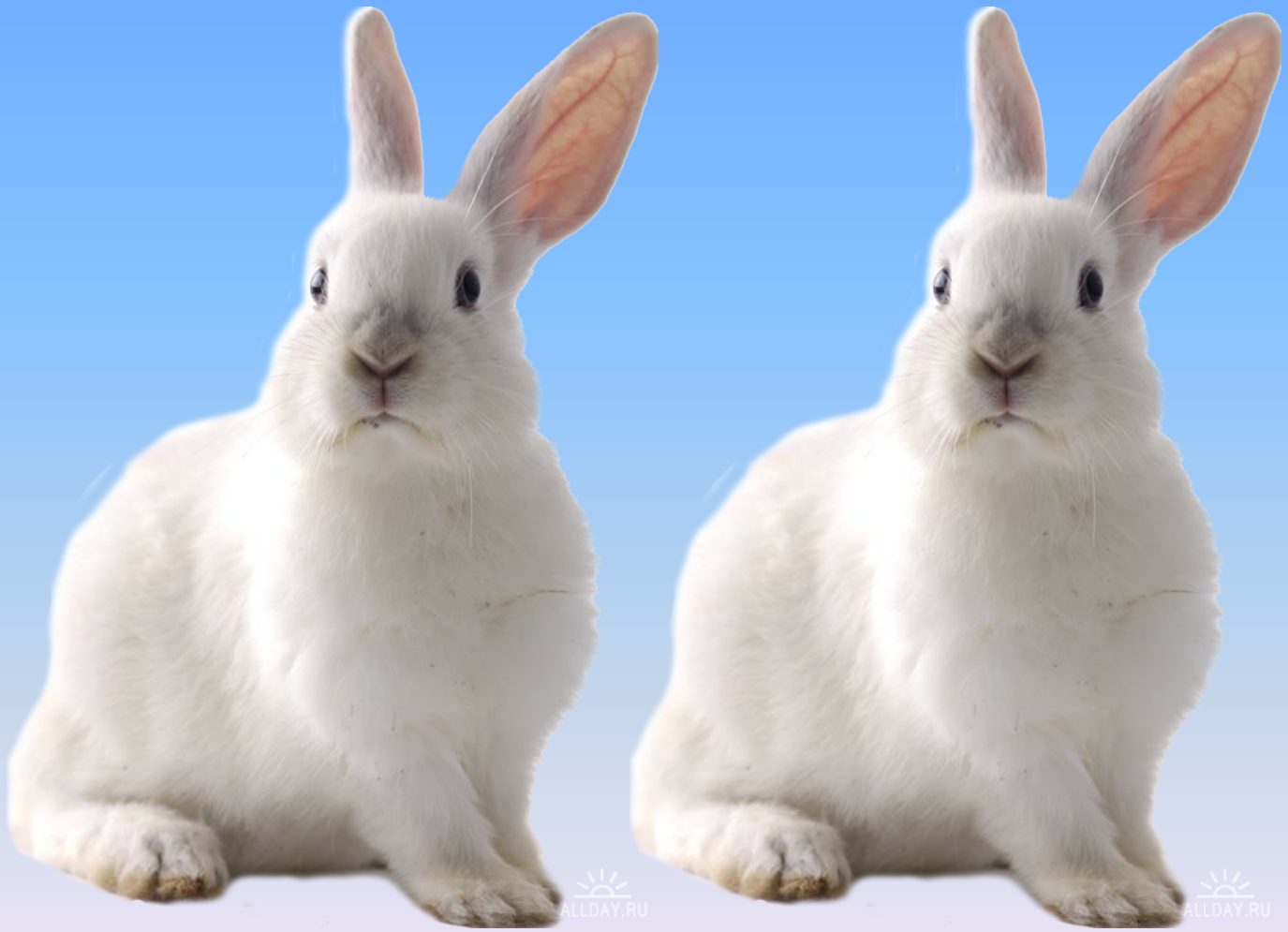
ALLDAY.RU
ALLDAY.RU

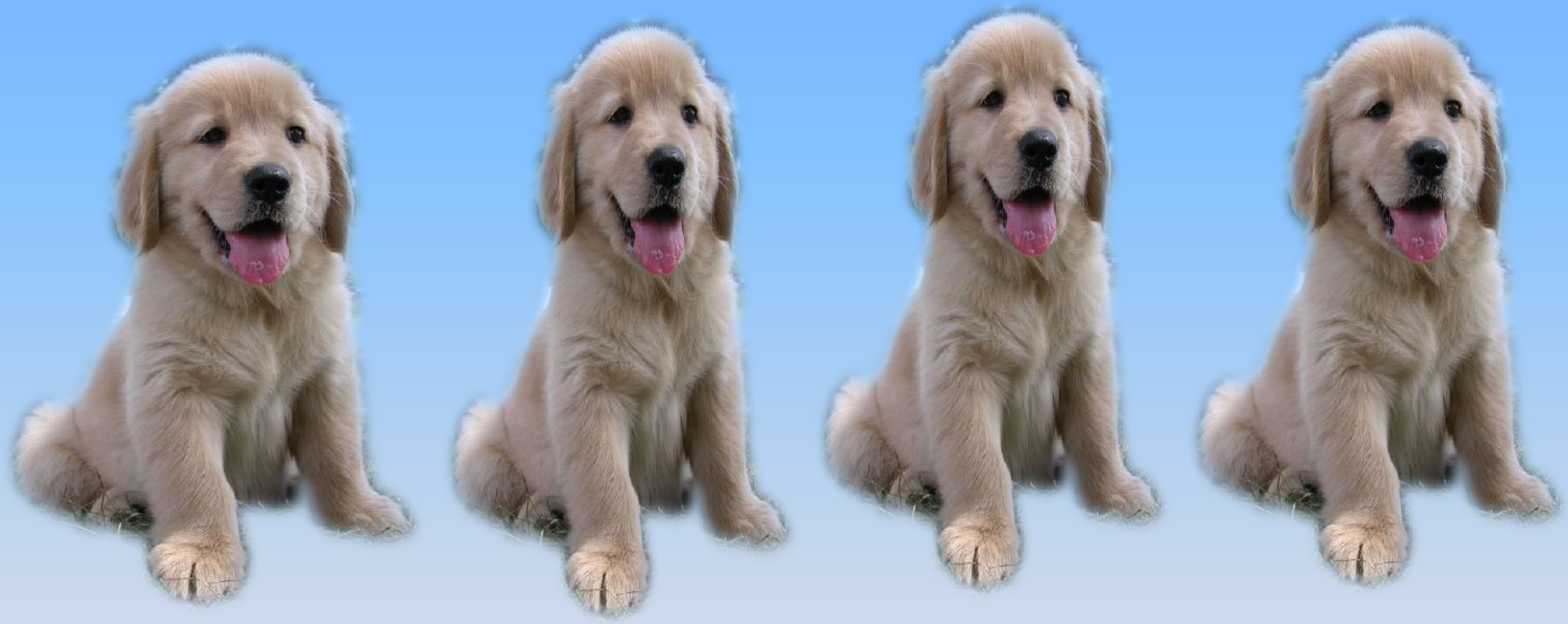

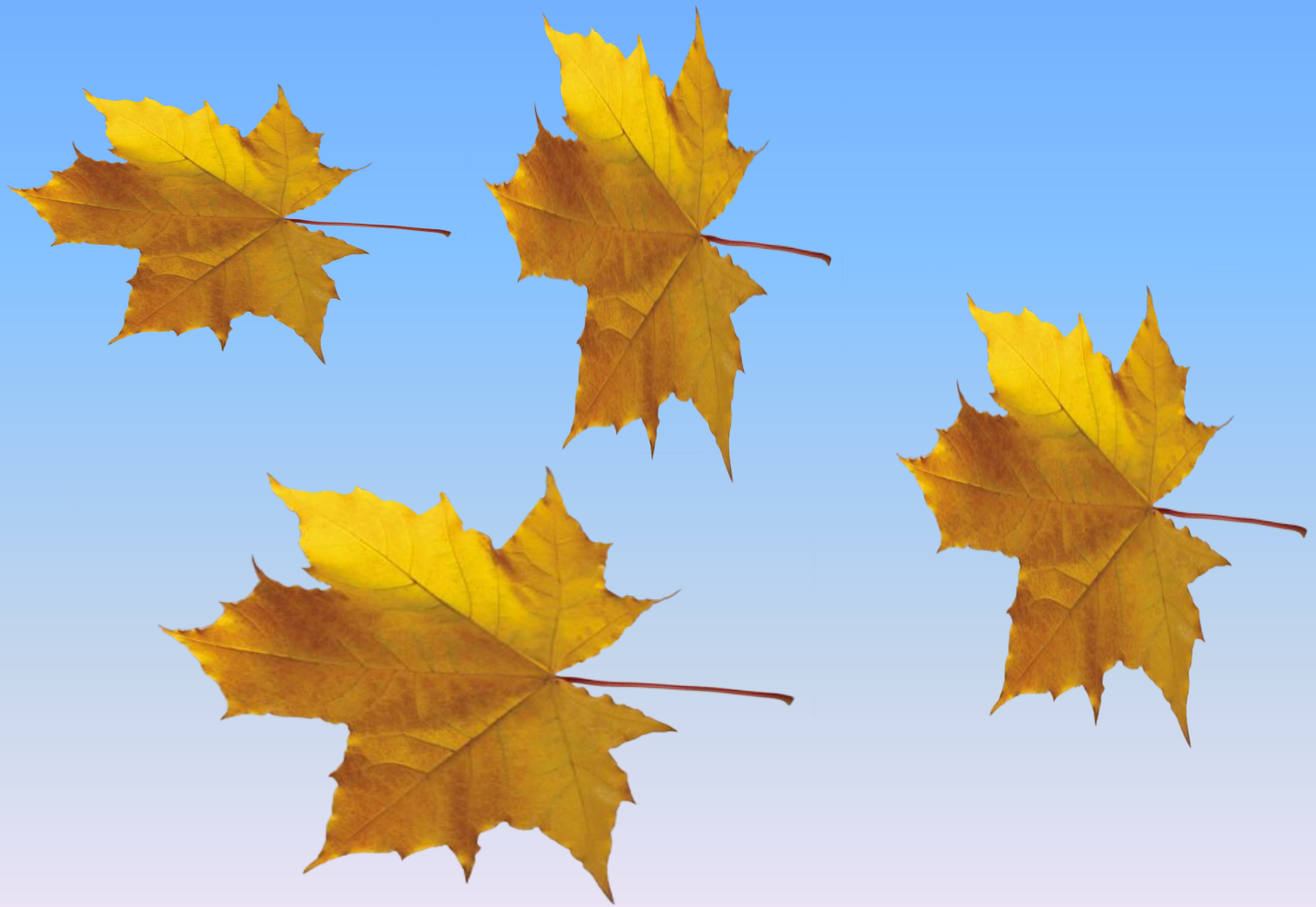

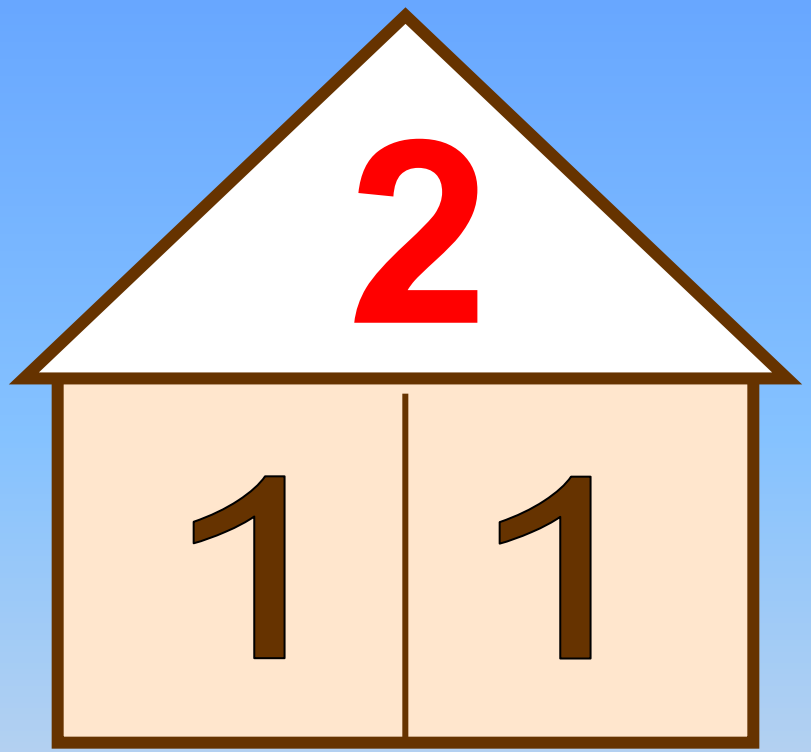
2
1
1

1+1=2

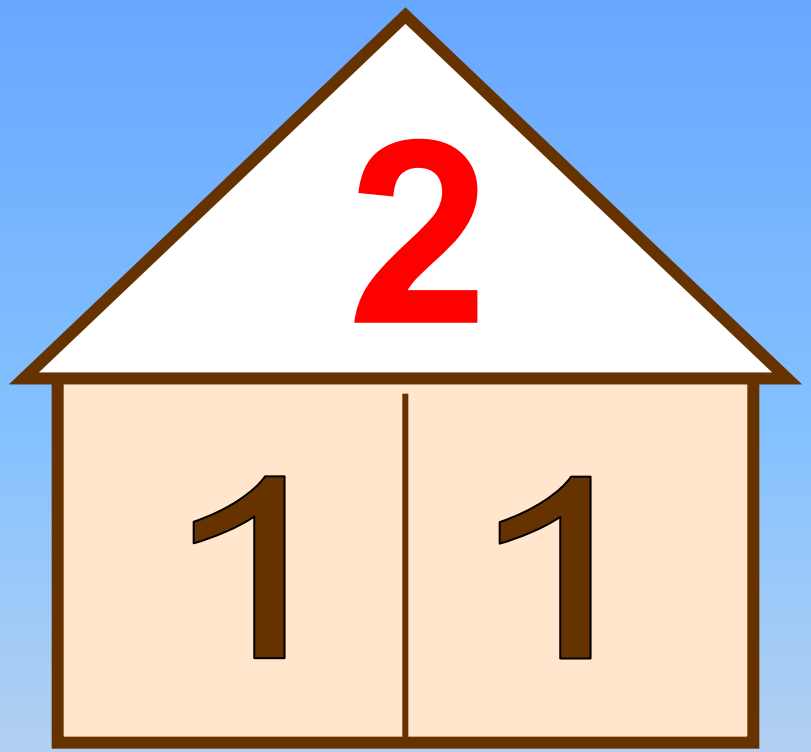

2-1=1

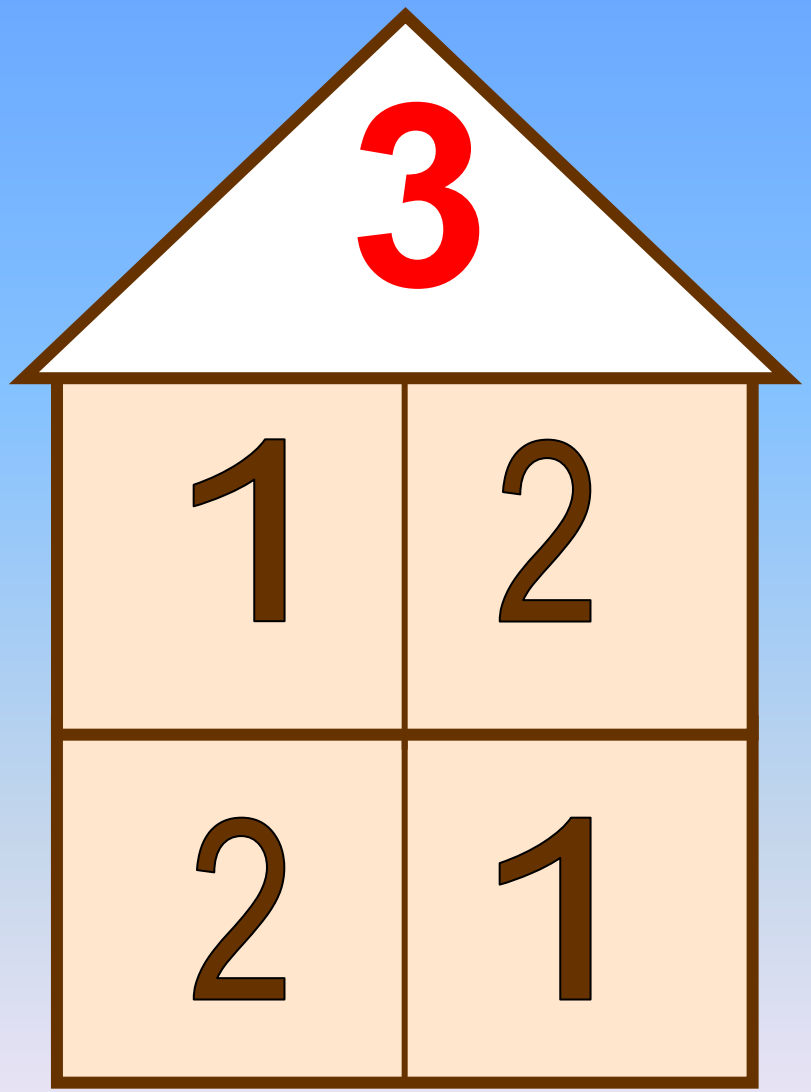
3
1
2
2
1

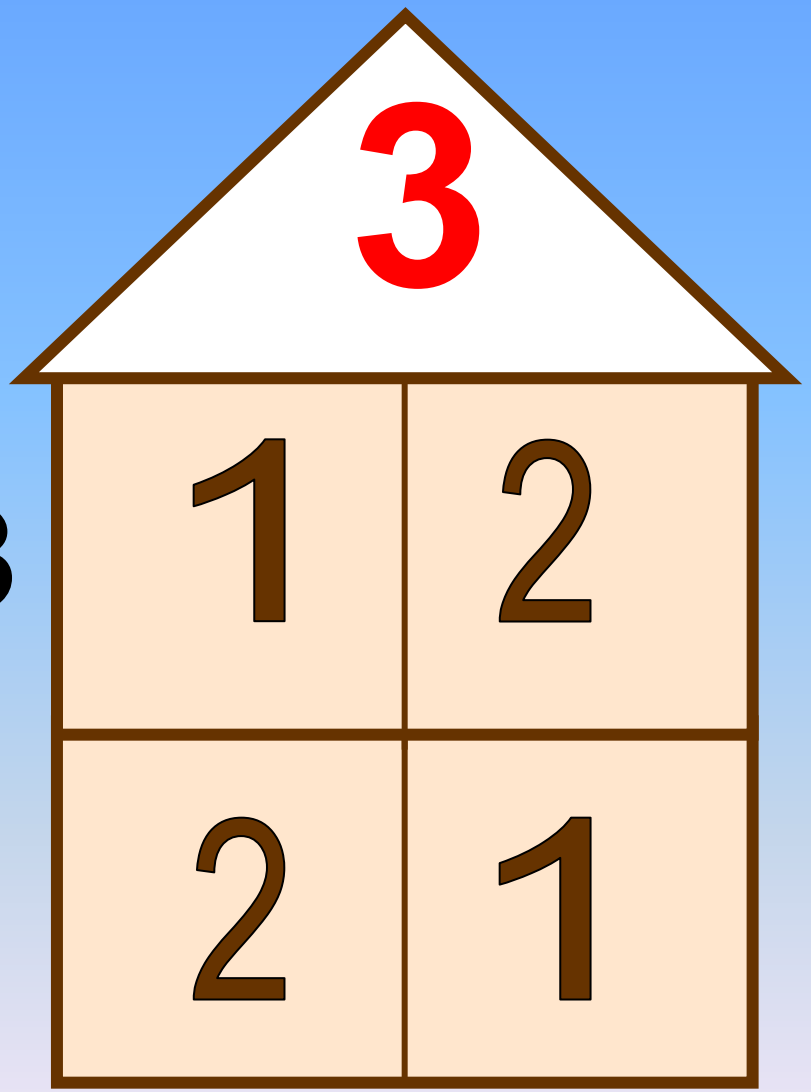

1+2=3

3-1=2

2+1=3

3-2=1

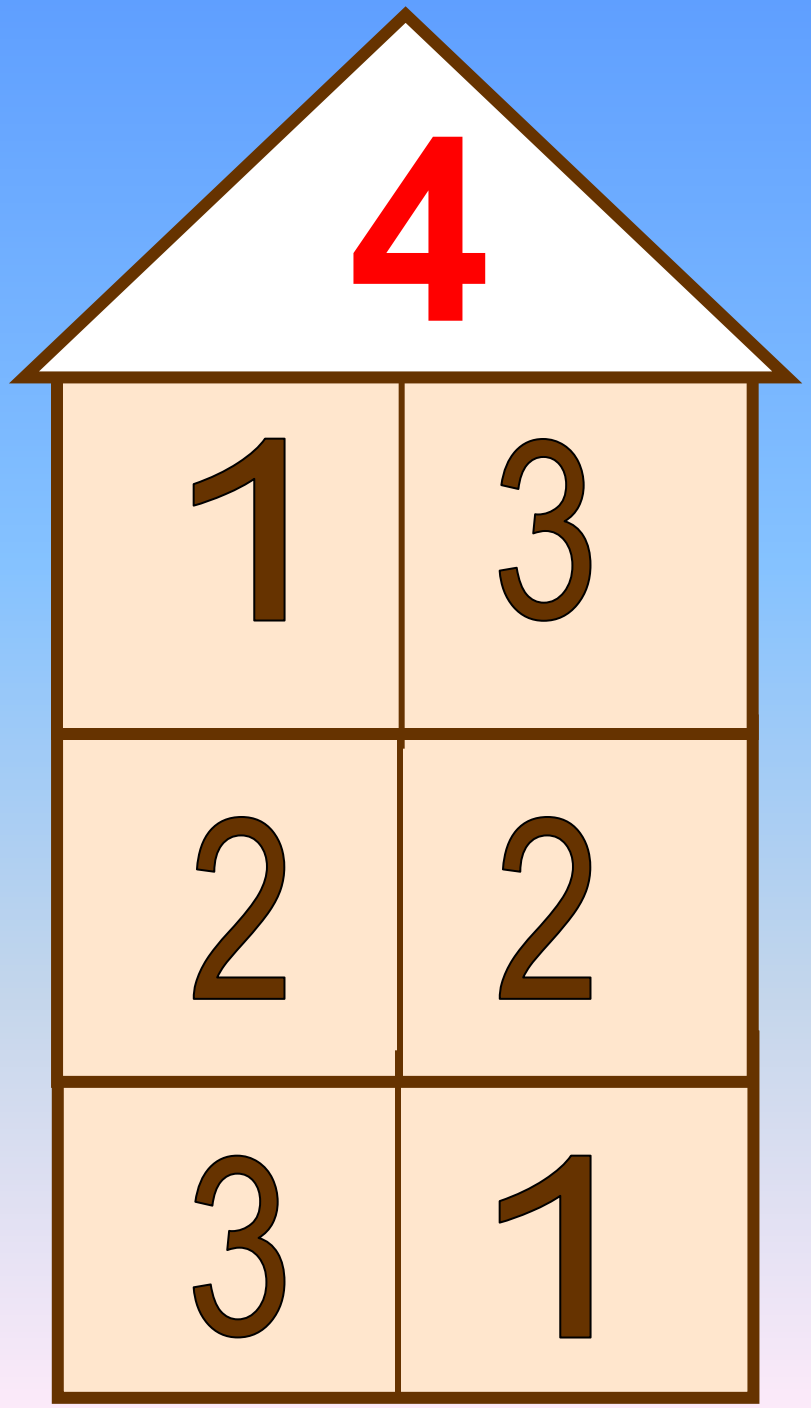
4
1
3
2
2
3
1

4

1+3=4	1	3	4-1=3
2+2=4	2	2	4-2=2
3+1=4	3	1	4-3=1

Отдыхай-ка

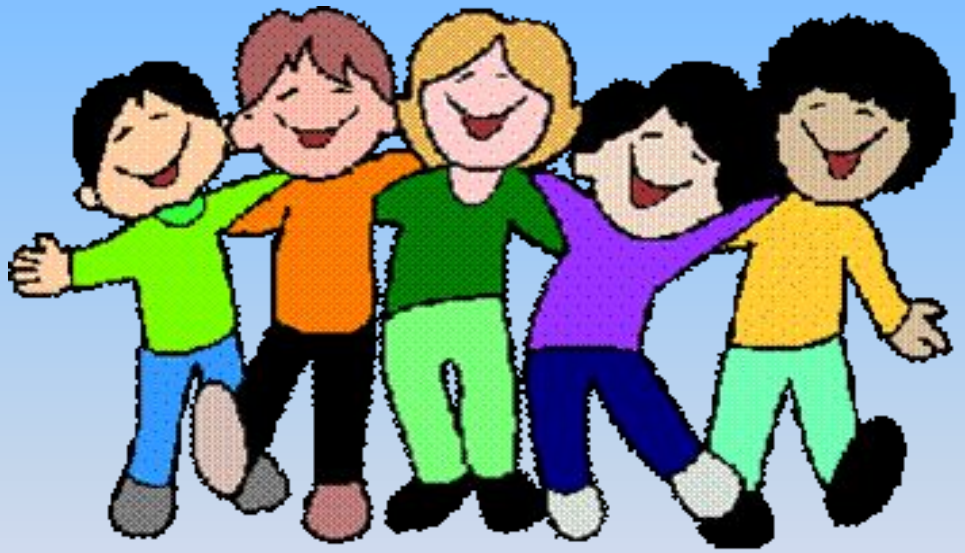

Какая дорожка длиннее? Короче?

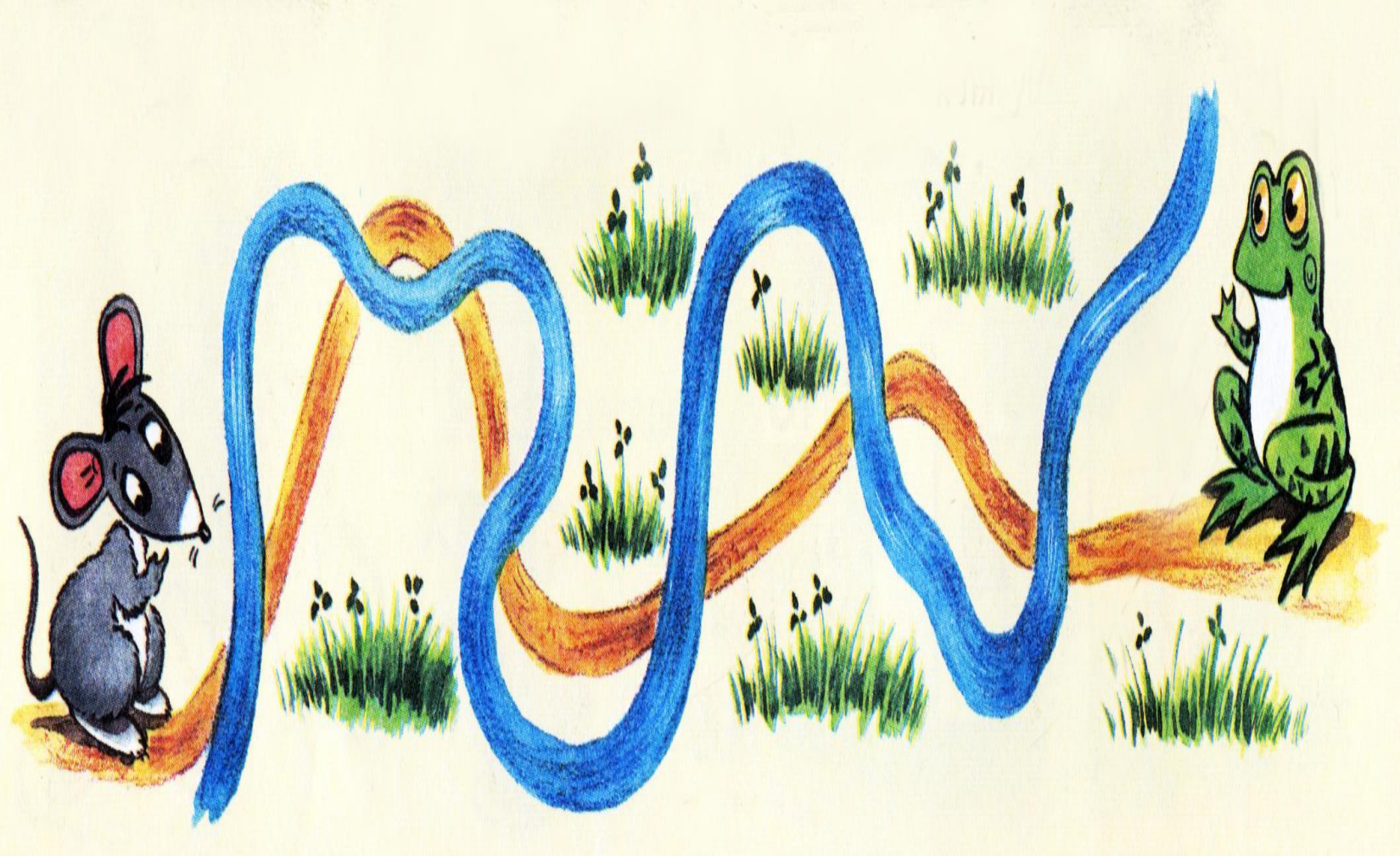

Длиннее. Короче. Одинаковые по длине.

Длиннее, короче?

1)на глаз

2)наложением

3) измерением по линейке

- Какая полоска короче? Раскрась её.

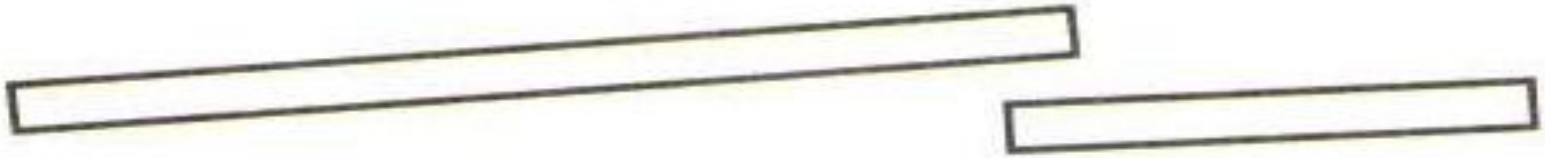

- Заполни таблицу и сравни, кого на рисунке меньше, кого больше.

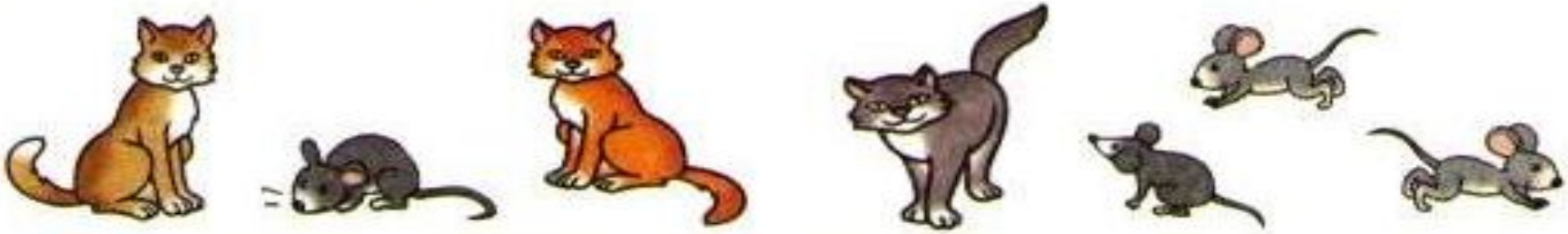

Кошки	●				
Мышки	▲				

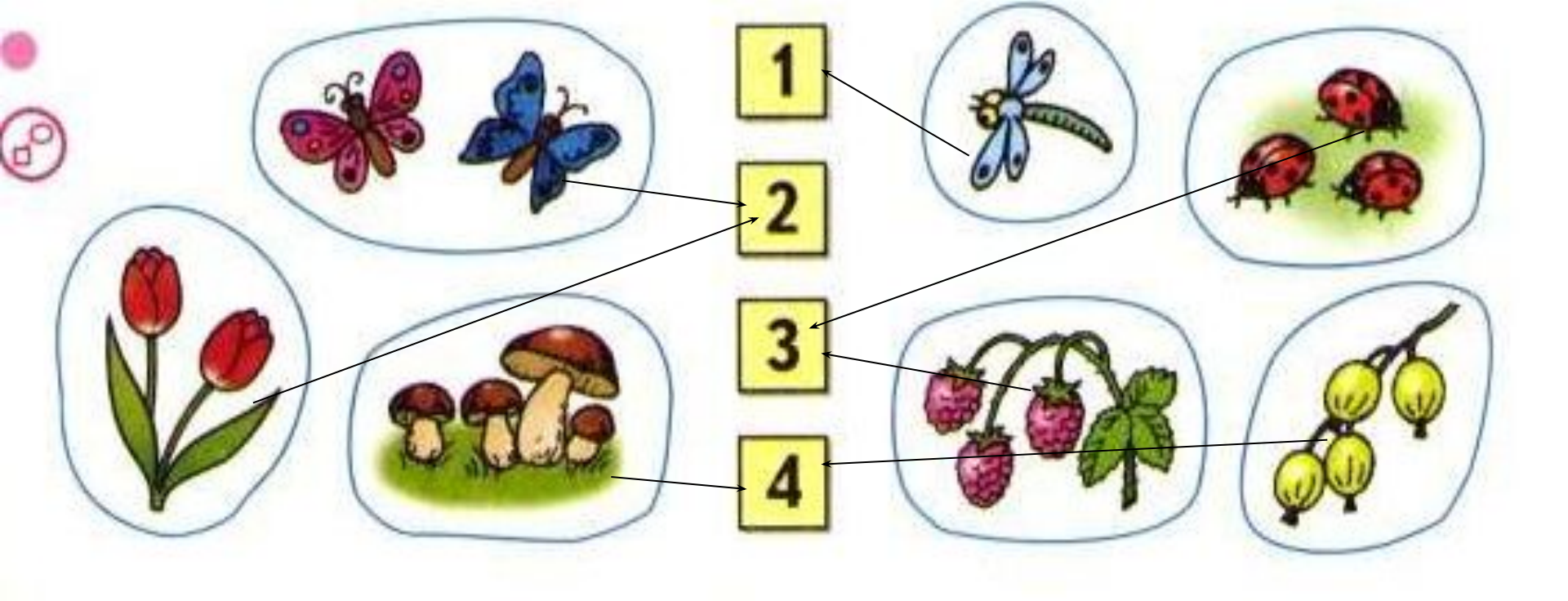

Закрась рамку с правильным ответом.

Кошек МЕНЬШЕ, чем мышек.	Мышек МЕНЬШЕ, чем кошек.

1
2
3
4

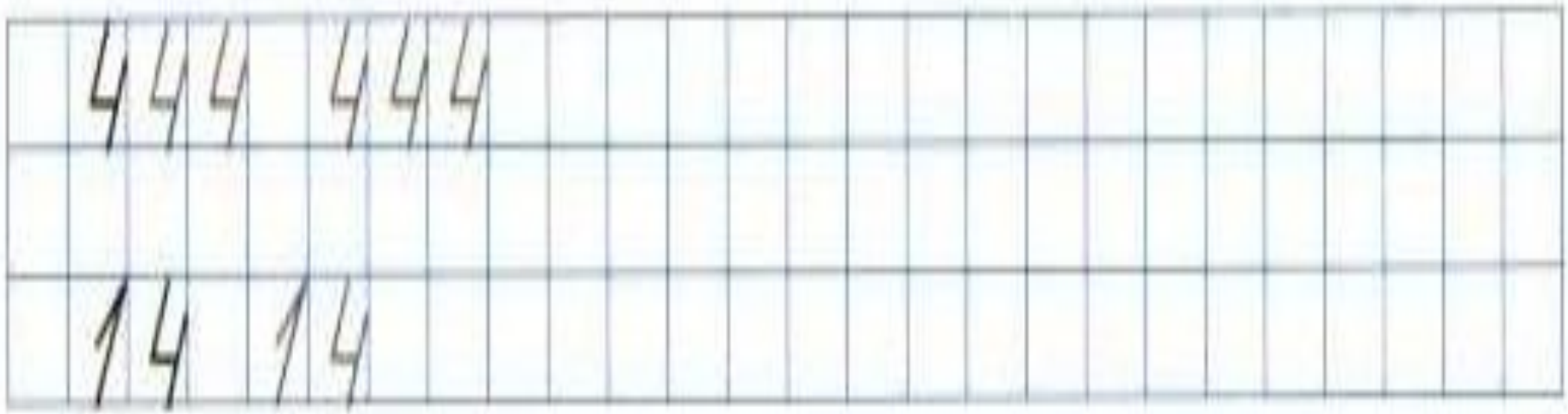
4 4 4 4 4 4
1 4 1 4

Отдыхай-ка

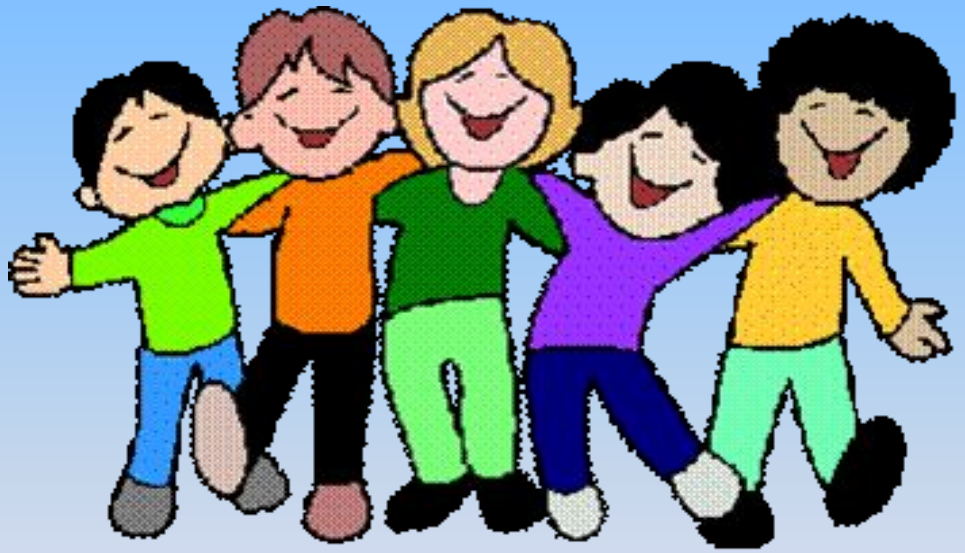

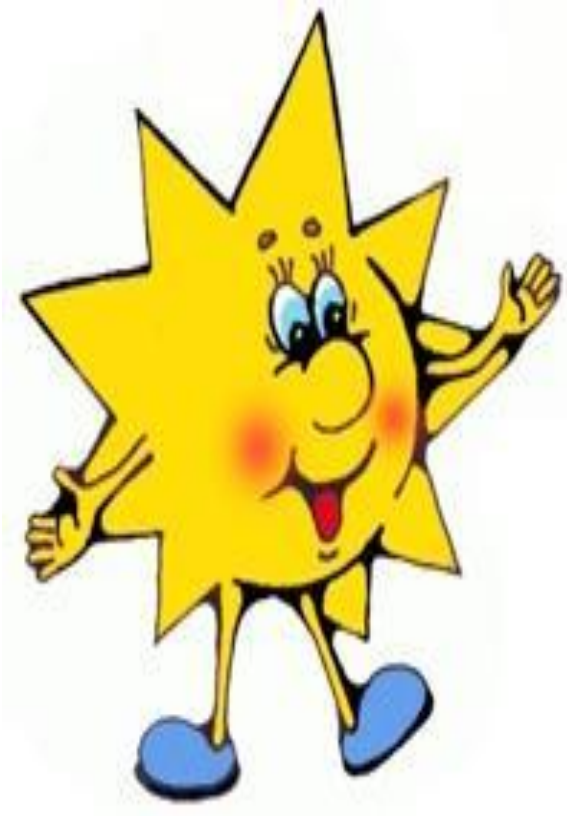

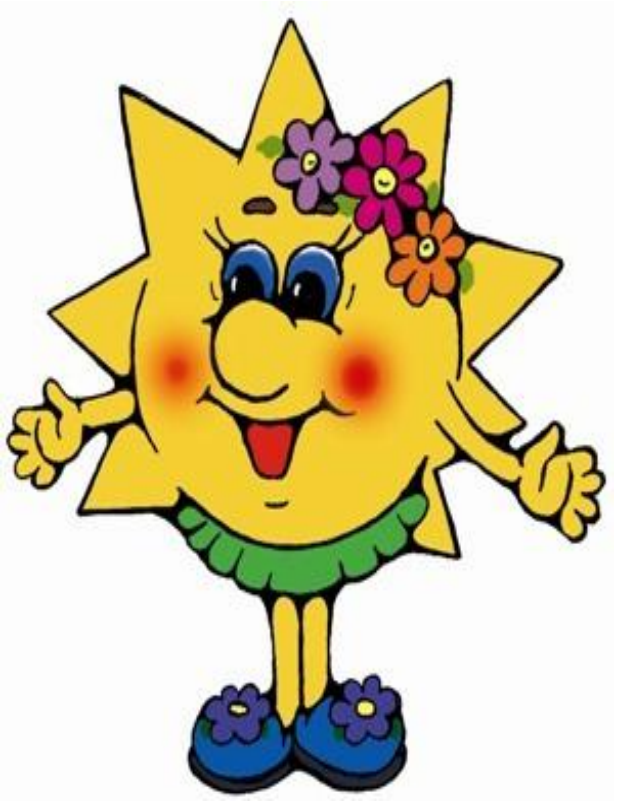

Работа в парах

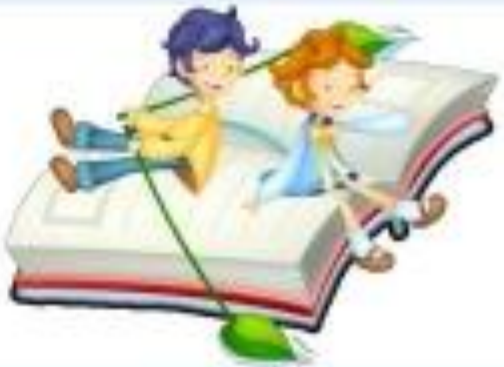

Работать должны **оба**.

Один говорит другой **слушает**.

Своё несогласие высказывай **вежливо**.

Если не понял, **переспроси**.

- Составьте из 6 палочек 2 треугольника.

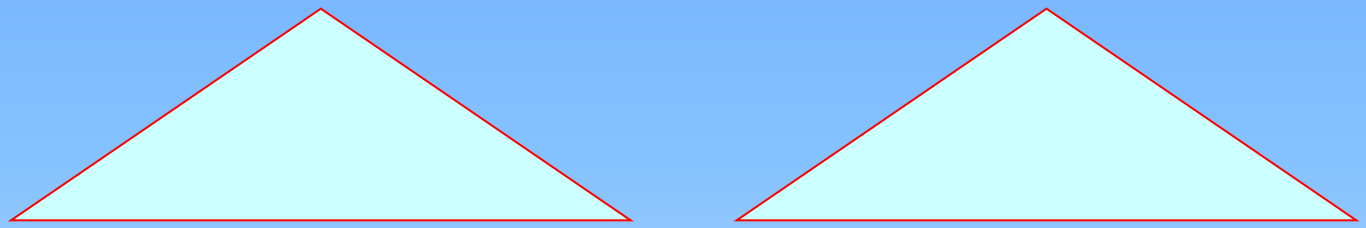

- Теперь догадайтесь, как составить 2 треугольника из 5 палочек.

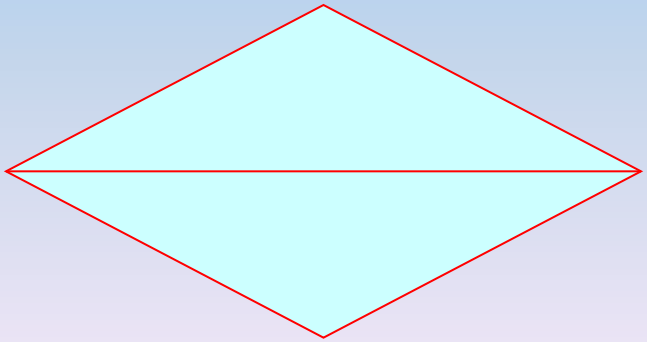

Что мы узнали?
Что повторили?

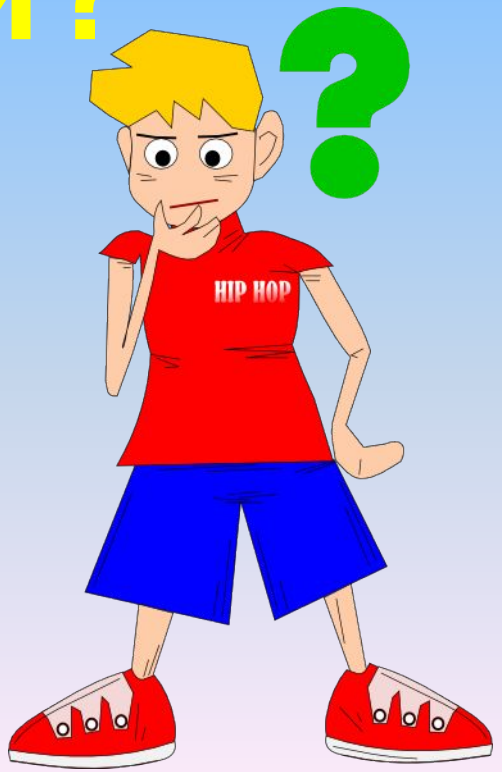

Оцени свою работу на уроке.

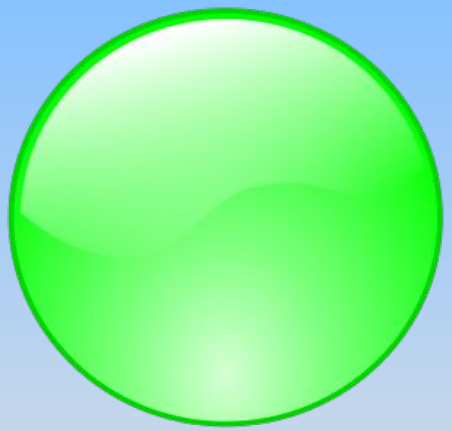

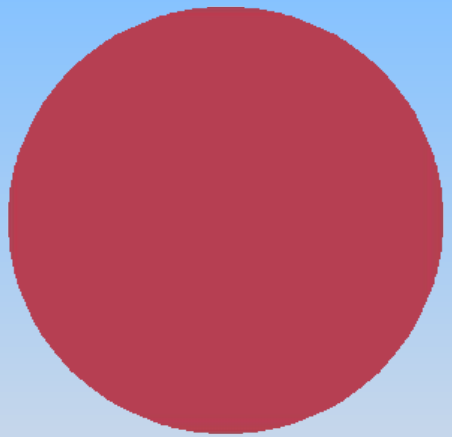

Наше настроение

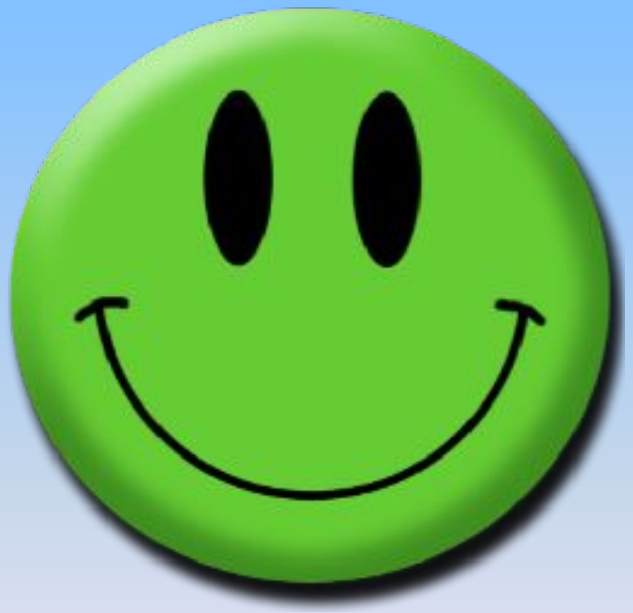

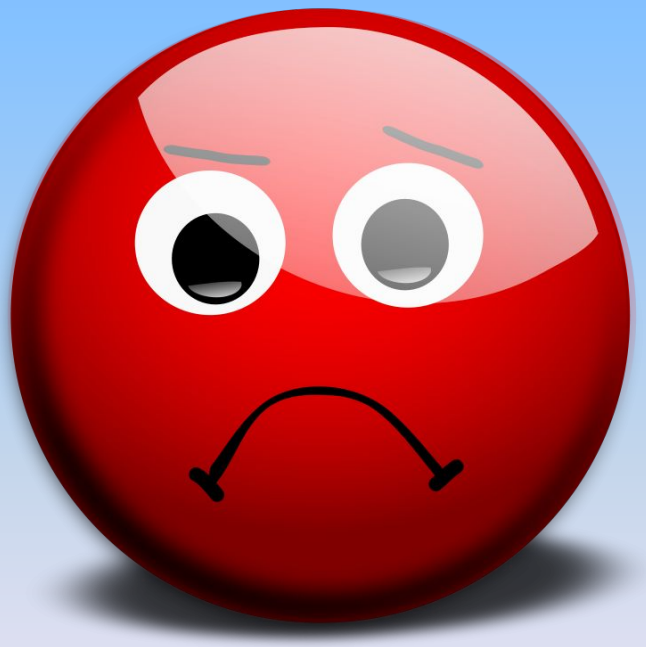