15 октября,

2014 год,

среда.

К задуманному числу прибавили 1 и получили 10. Какое число задумали?

Какое число при счёте следует за числом 7?

Число на 1 меньше, чем 5.

Какое число имеет соседей 6 и 8?

Какое число предшествует числу 9?

1 2 3 4 5 6 7 8 9 10

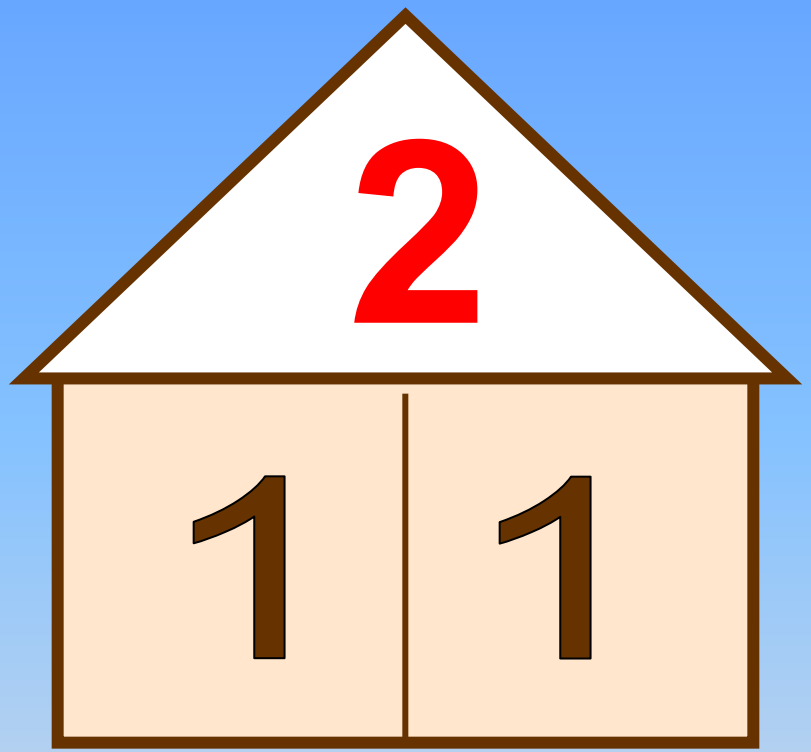
2
1
1

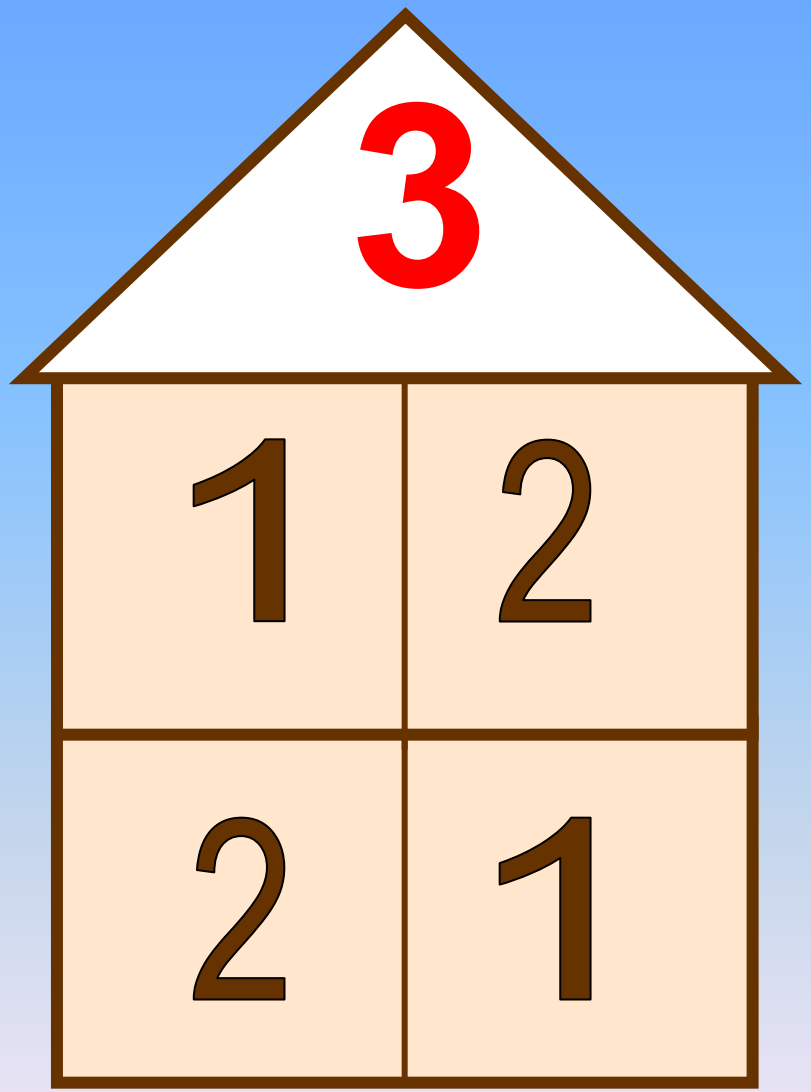
3
1
2
2
1

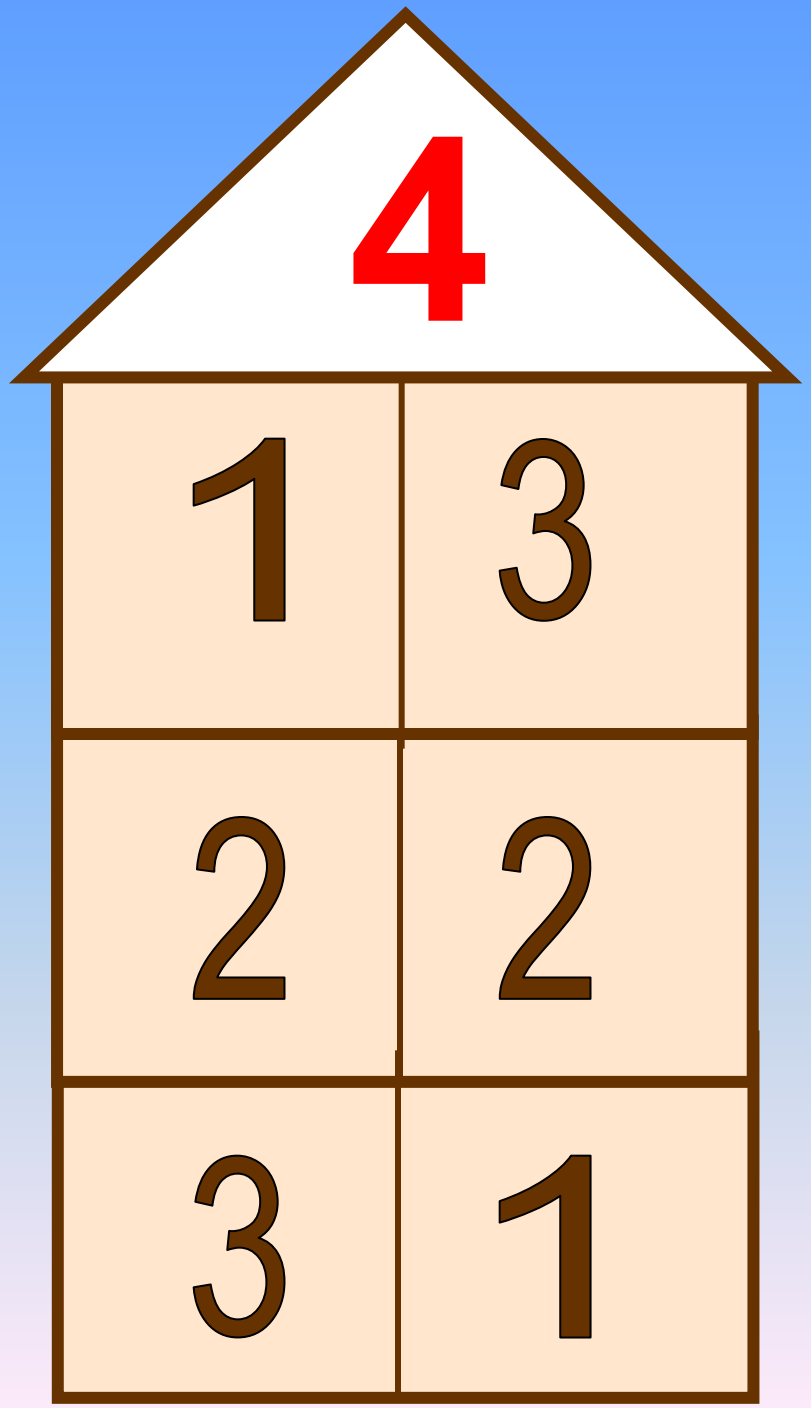
4
1
3
2
2
3
1

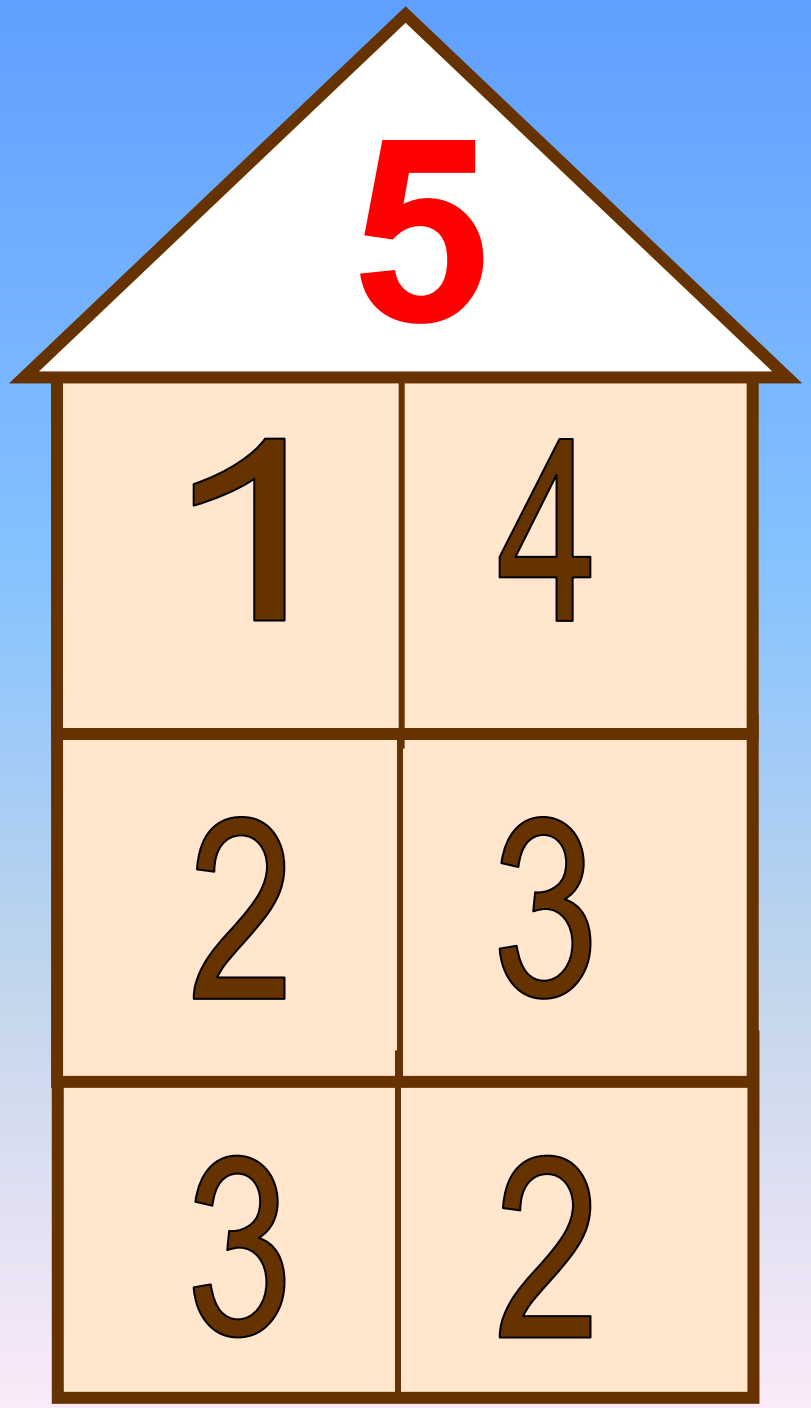
5
1
4
2
3
3
2

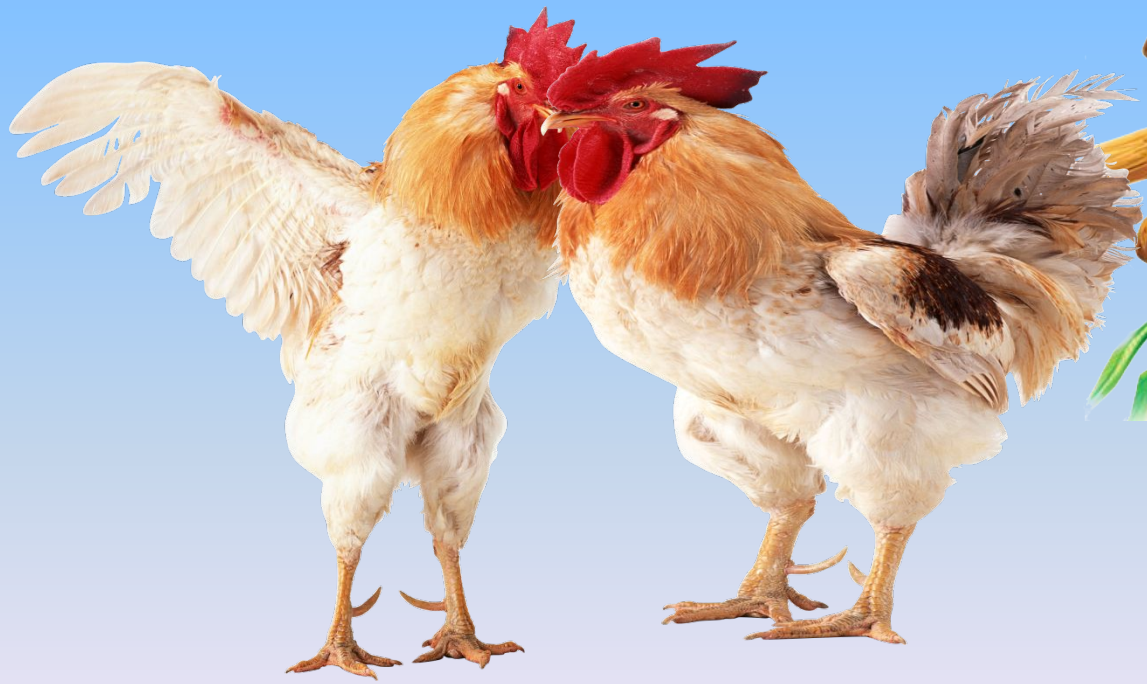

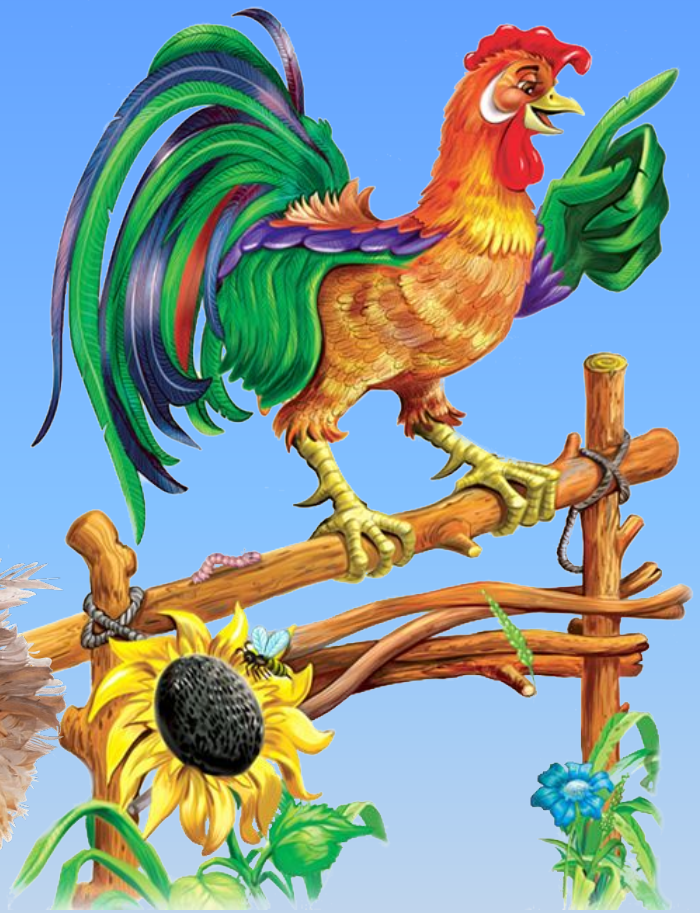

На плетень взлетел пётух,
Повстречал еще там двух
Сколько стало петухов?
У кого ответ готов?

1+2=3

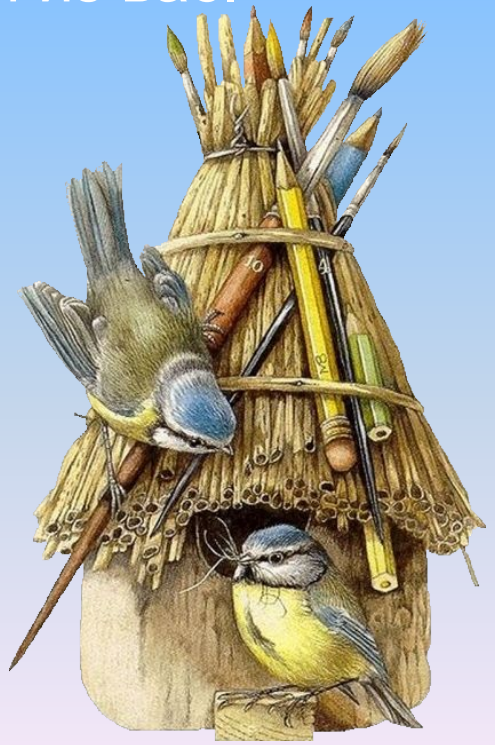

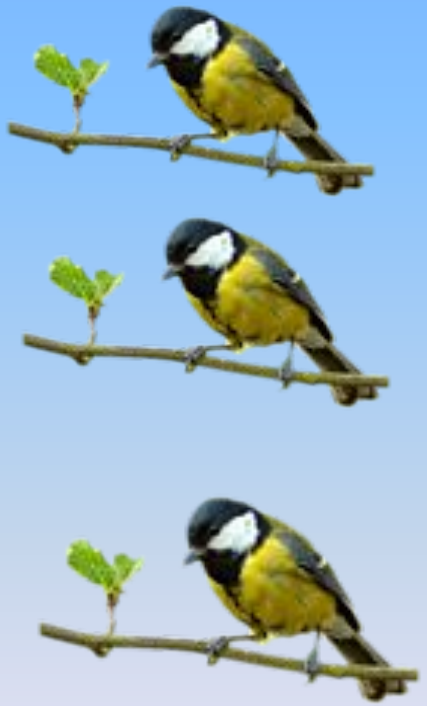

В кормушке сидели
Только две птицы.
Но к ним прилетели
Еще три синицы.
Так сколько же птиц
Здесь в кормушке у нас?
Пусть скажет скорее
Каждый из вас.

2+3=5

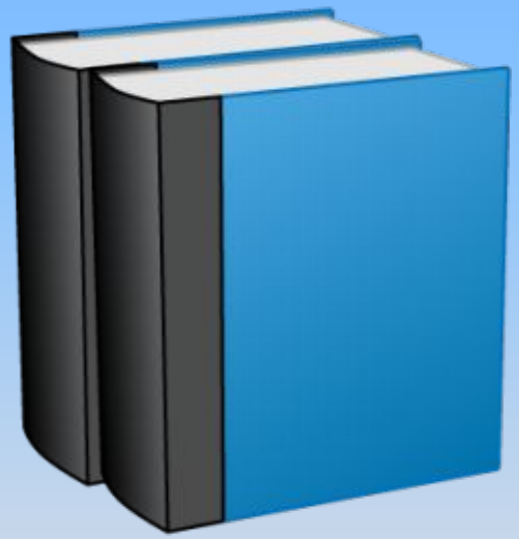

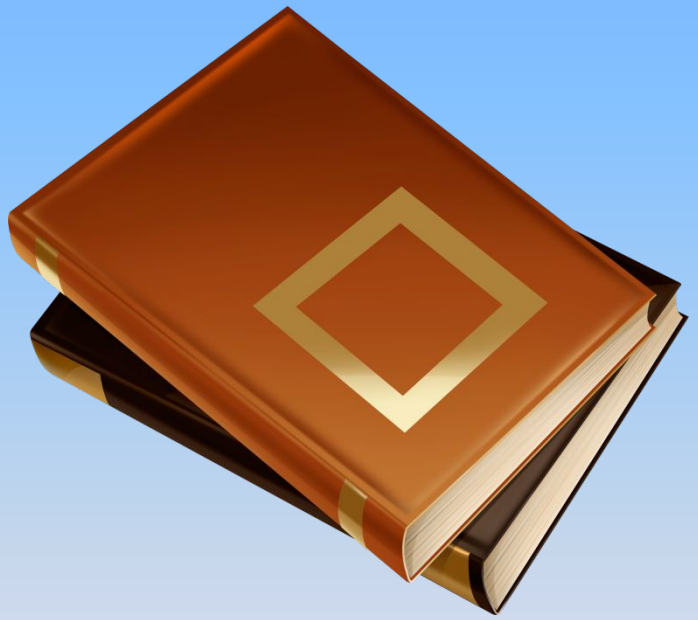

Четыре урока ребята сидели:
Два учебника было в портфеле.
Два дома стояли на полке….
Их вместе сложили- получится сколько?

2+2=4

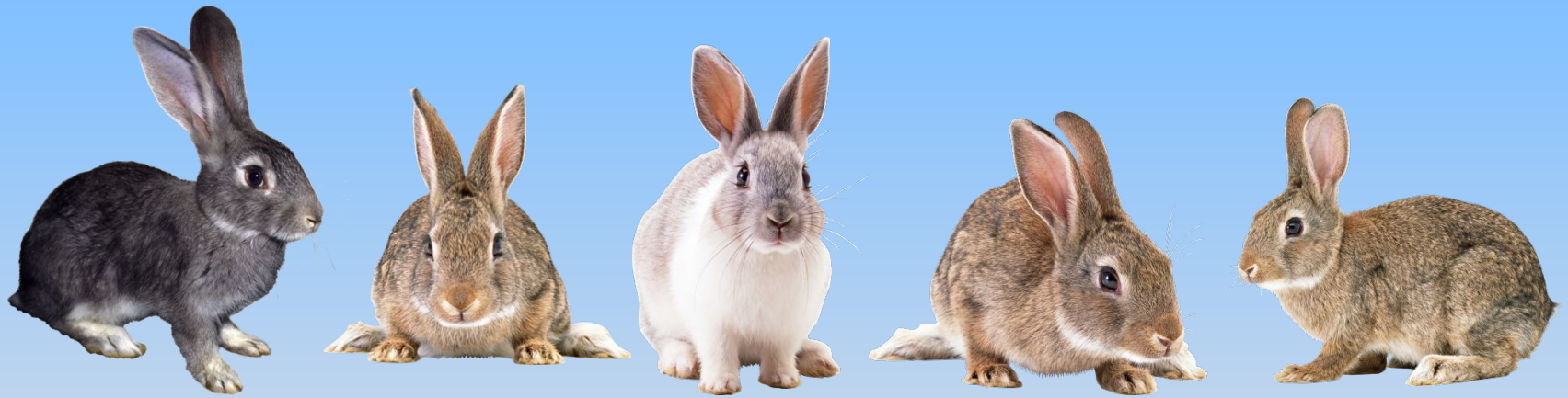

Раз, два, три, четыре, пять….
Вышли зайцы погулять.
Двое зайцев потерялись.
Сколько до дому добрались?

5-2=3

Отдыхай-ка

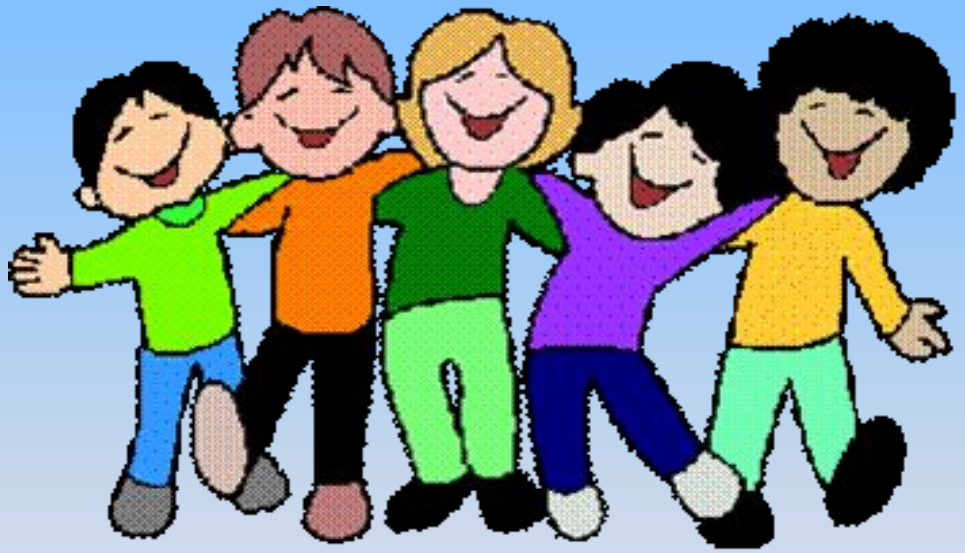

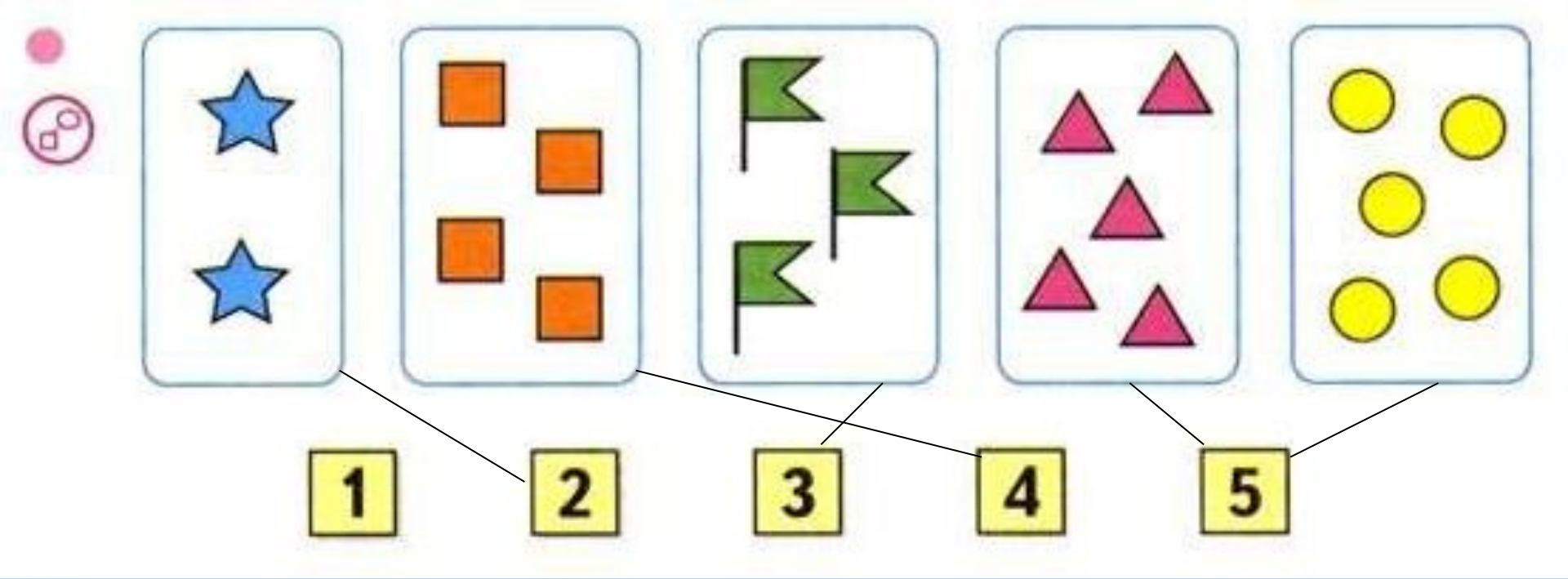
1
2
3
4
5

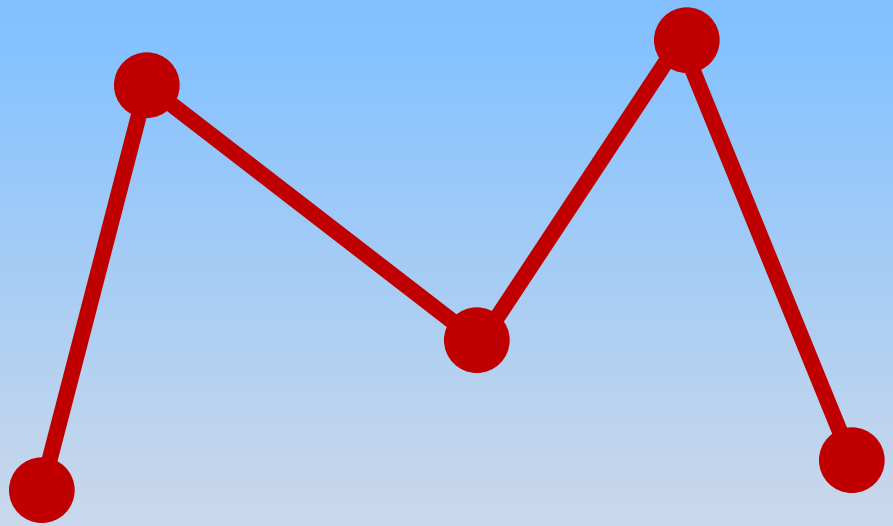

Сегодня точек очень много,
Я через них веду дорогу.
Соединяя точку с точкой,
Я начертил дорожку – строчку.
Дорожка, изгибаясь, вьётся,
Дорожка линией зовётся.

Линии.

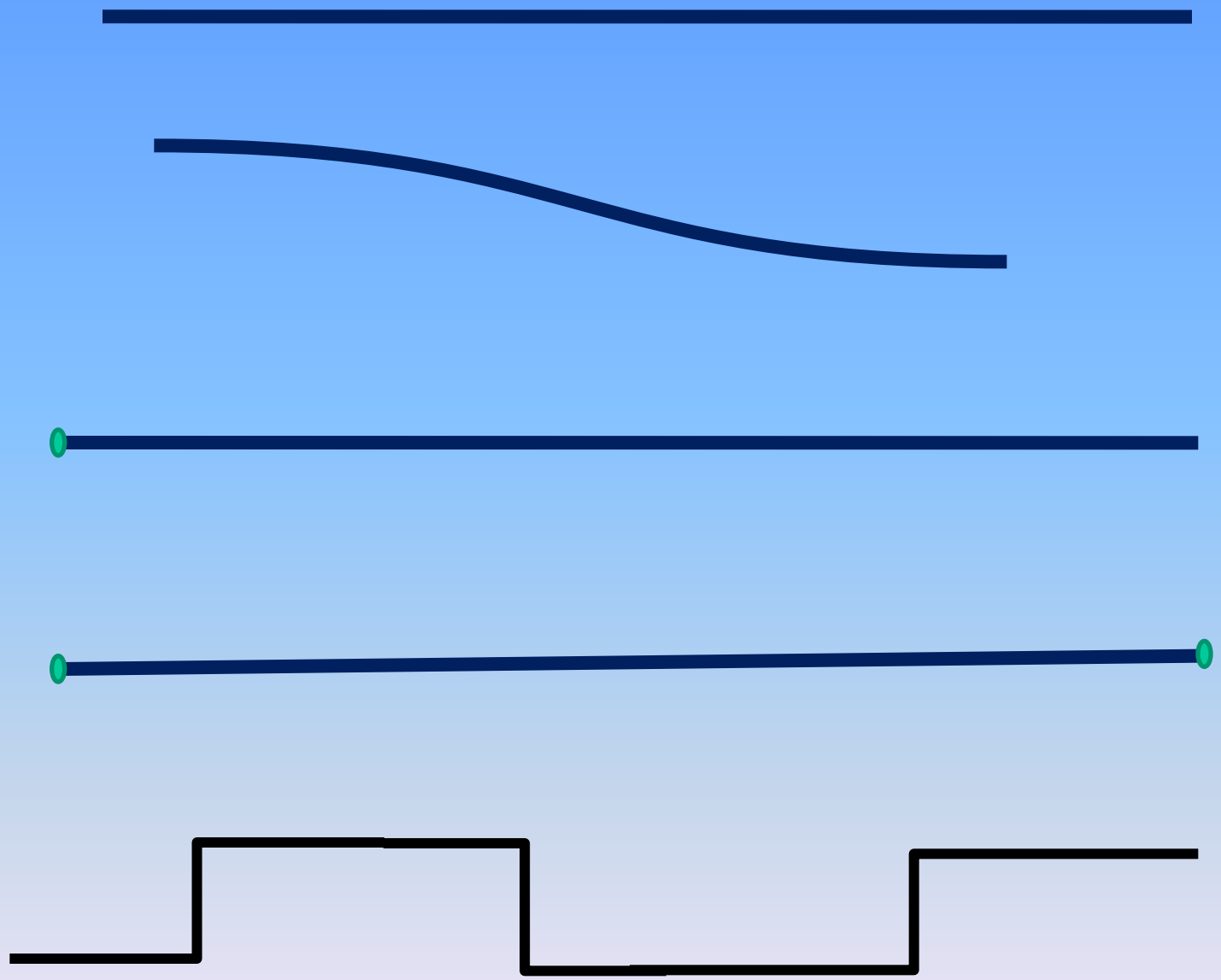

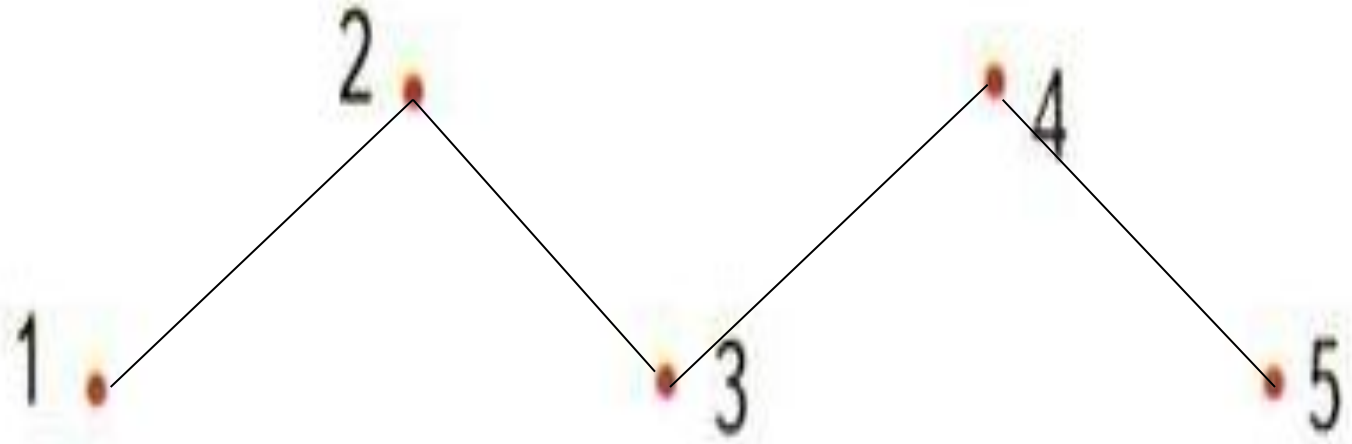

Какая фигура начерчена? _____

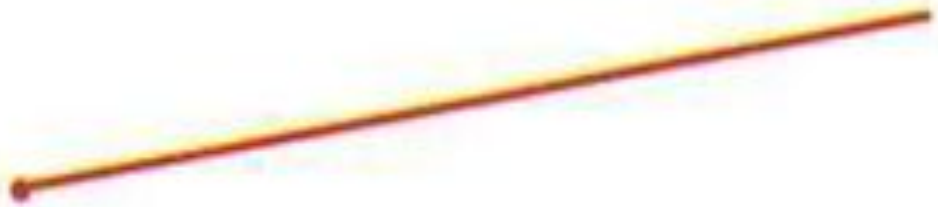

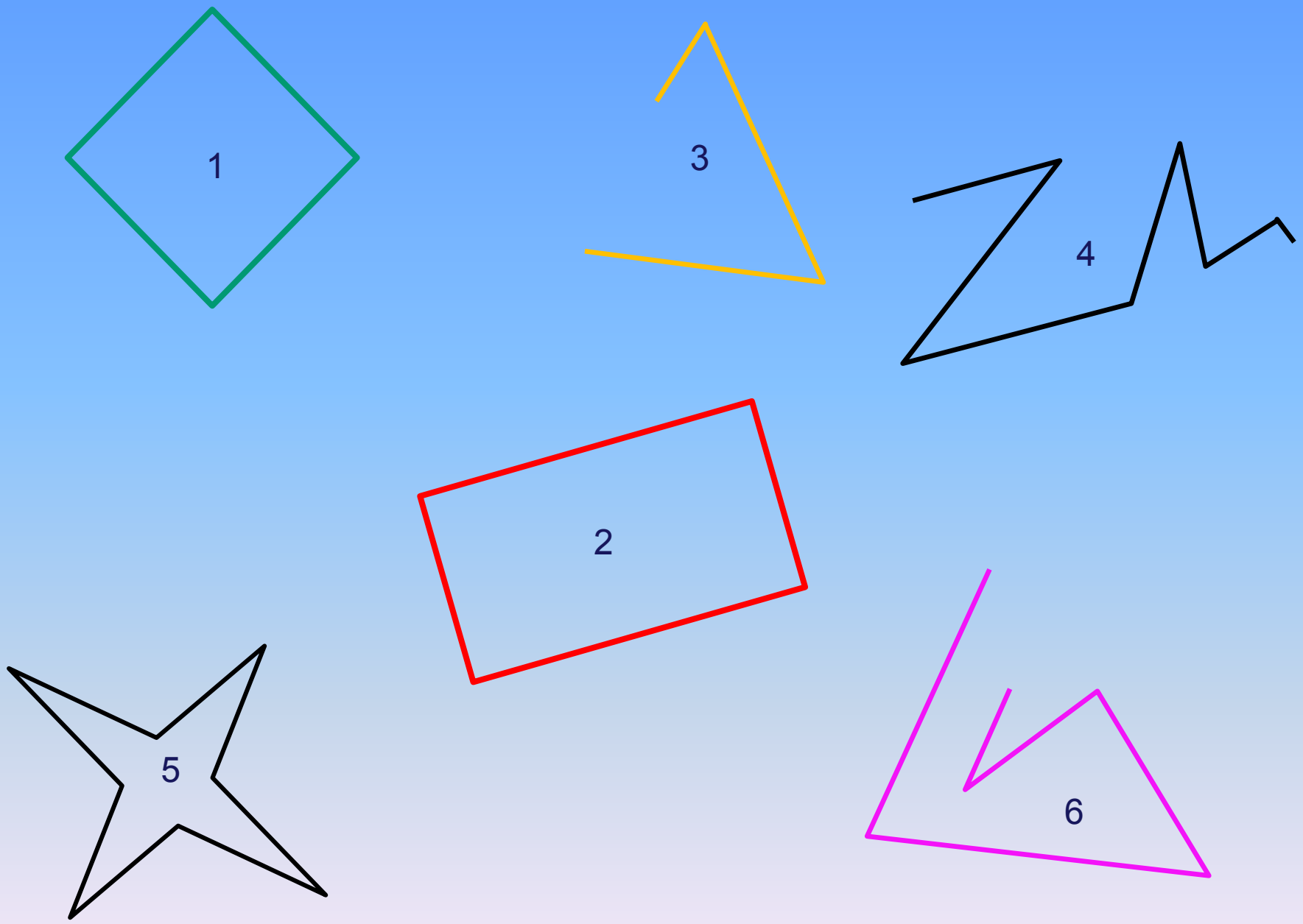

Дорисуй её так, чтобы получился отрезок.

1
3
4
2
5
6

Отдыхай-ка

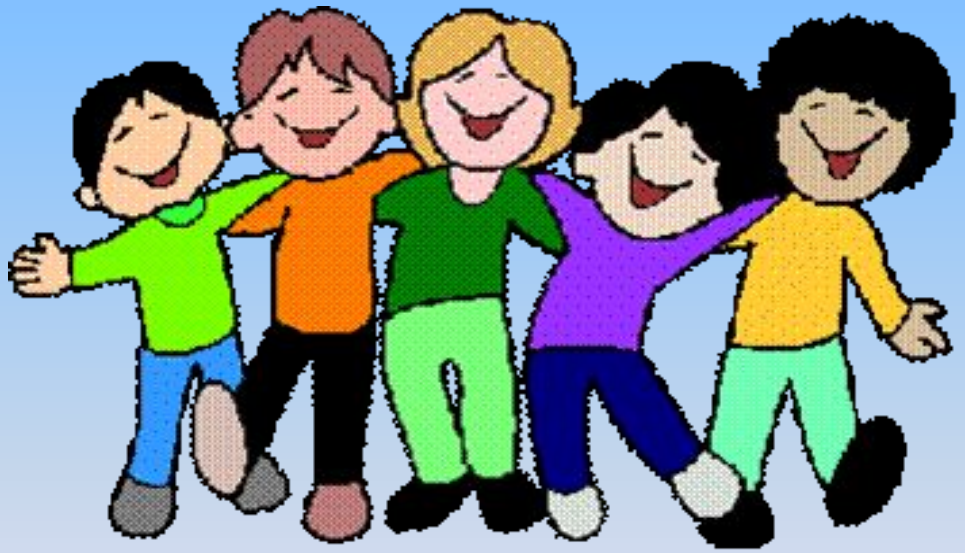

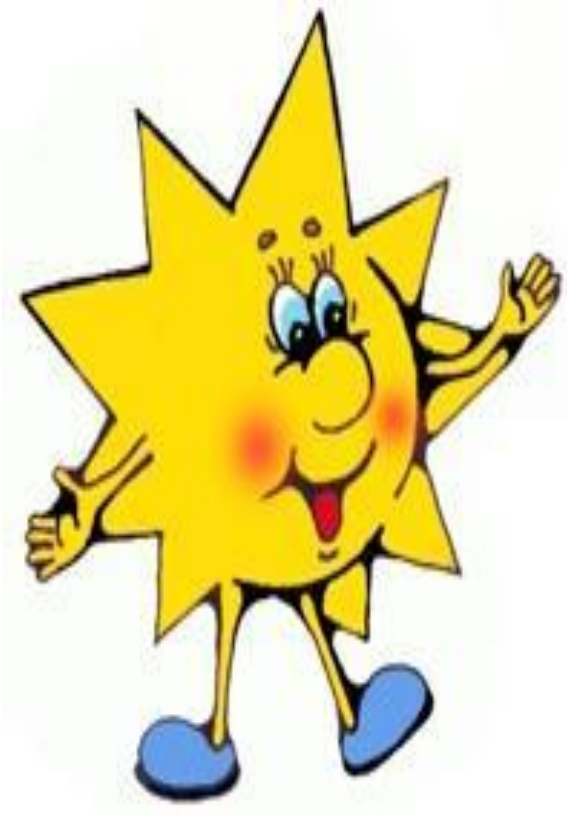

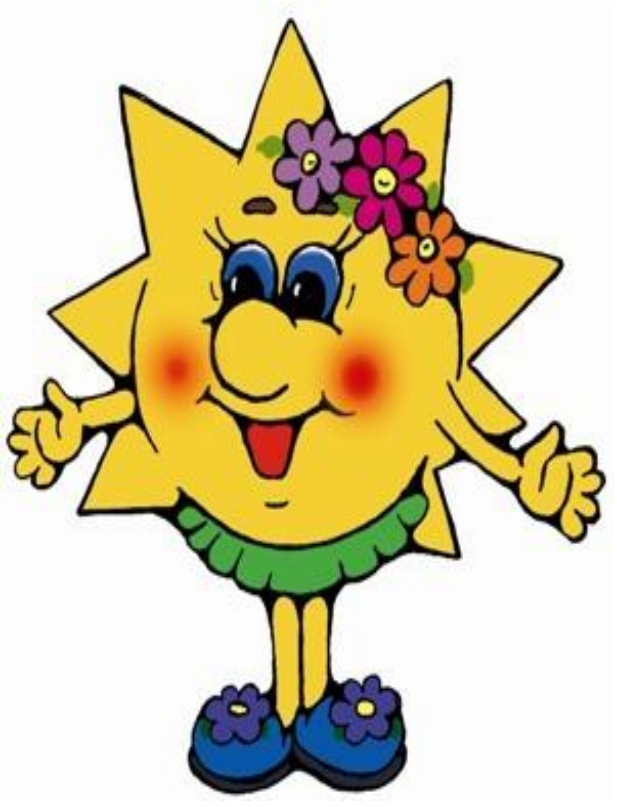

Работа в парах

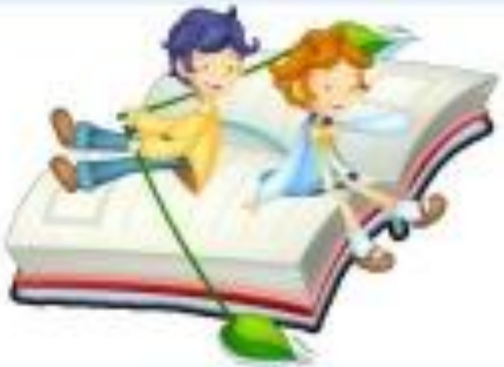

Работать должны **оба**.

Один говорит другой **слушает**.

Своё несогласие высказывай **вежливо**.

Если не понял, **переспроси**.

- Составьте из 6 палочек 2 треугольника.

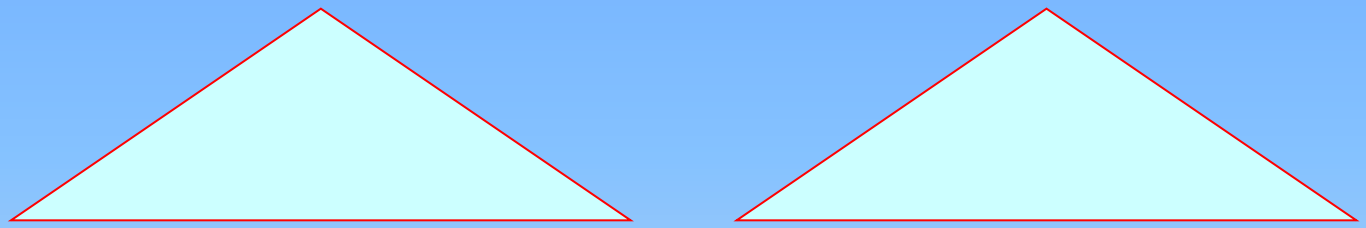

- Теперь догадайтесь, как составить 2 треугольника из 5 палочек.

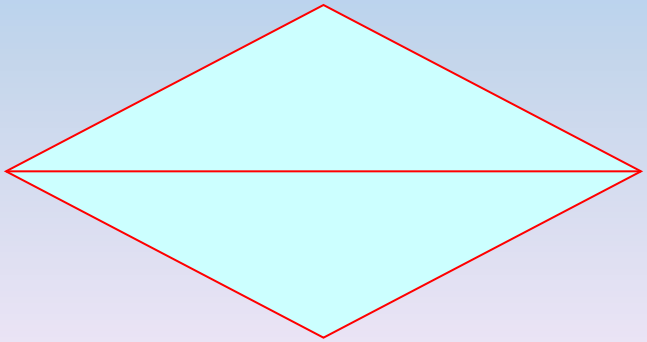

Что мы узнали?
Что повторили?

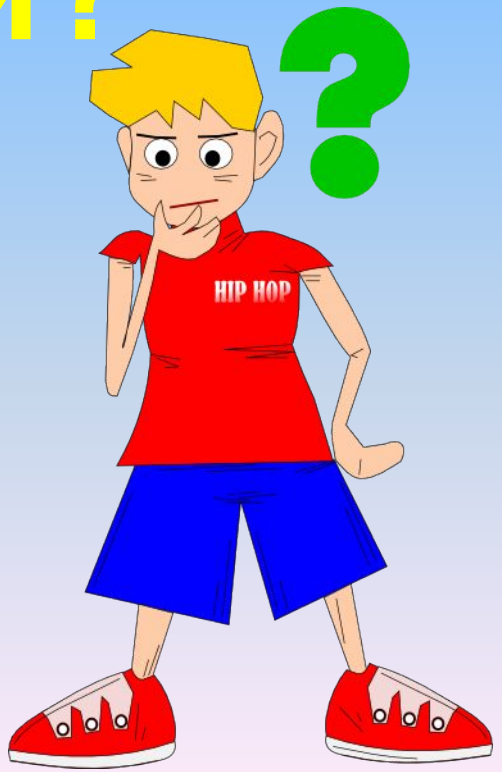

Оцени свою работу на уроке.

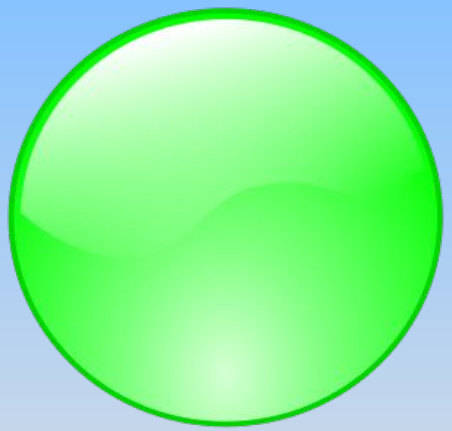

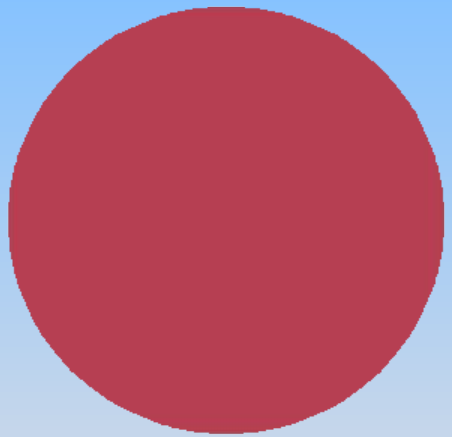

Наше настроение

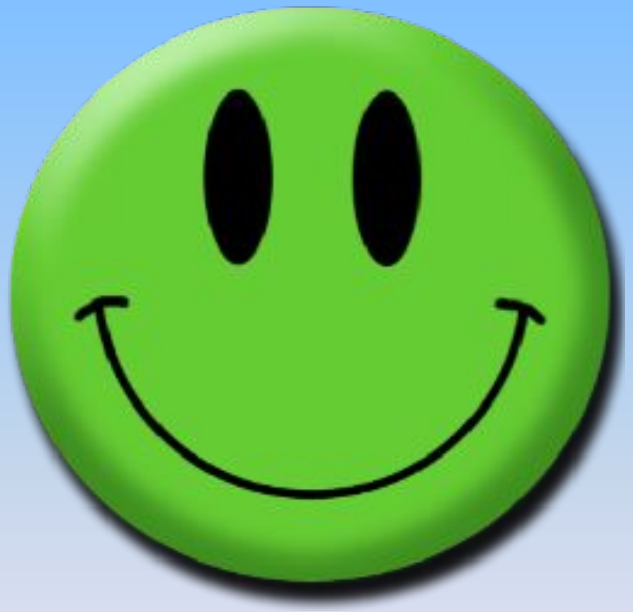

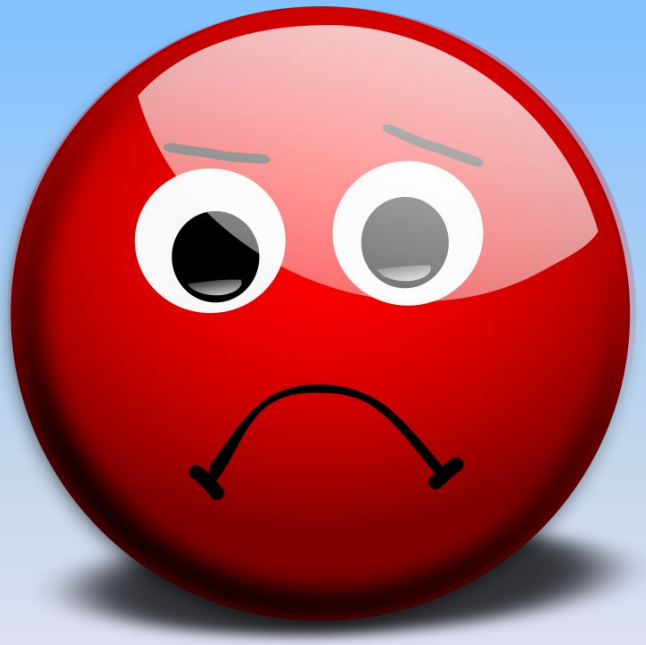

40А

100Л

7Я

П02Л