20 октября,

2014 год,

понедельник.

1. Вставь пропущенные числа.

5 4 … 2 …	… 4 3 2 …	… 2 3 4 …
1 2 3 … 5	5 … 3 … 1	1 … 3 … 5
5 4 3 … …	5 4 … 2 … 1	2 … 4 …

2. Сравни числа. Поставь знак <, > или =.

5 … 4	5 … 2	4 … 5
5 … 3	5 … 1	5 … 5
1 … 5	1 … 5	2 … 5

3. Реши примеры.

5 – 1=	2 -1=	4 – 2=
5 – 3=	3 – 2=	2 + 2=
2 – 1=	2 + 1=	4 – 1=
5 – 2=	2 + 3=	3 – 2=
3 – 1=	5 – 4=	3 + 2=
3 + 1=	1+ 4=	1+1=

4. Сравни выражения. Поставь знак<, > или = .

5 – 2 … 4 + 1	5 – 2 … 4 – 1
5 – 1 … 3 + 1	4 – 2 … 2 + 2
2 + 2 … 4 + 1	2 – 1 … 5 – 4

5. Вставь пропущенное число.

… – 2 = 3	… + 1 = 5	5 – … = 1
… + 4 = 5	5 – … = 2	1 + … = 5
… – 4 = 1	… + 3 = 5	… – 1 = 4

К задуманному числу прибавили 2 и получили 5. Какое число задумали?

Какое число при счёте следует за числом 5?

Число на 1 меньше, чем 10.

Какое число имеет соседей 9 и 11?

Какое число предшествует числу 2?

1 2 3 4 5 6 7 8 9 10

1. Запиши число, которое при счете следует за числом 6.

2. Нарисуй столько яблок, сколько указывает цифра 4.

3. Выбери верное равенство и запиши только его:

$4 + 1 = 5$ $5 - 1 = 6$

4. Выбери и запиши только те числа, которые меньше, чем число 5:

3 4 6 5 2

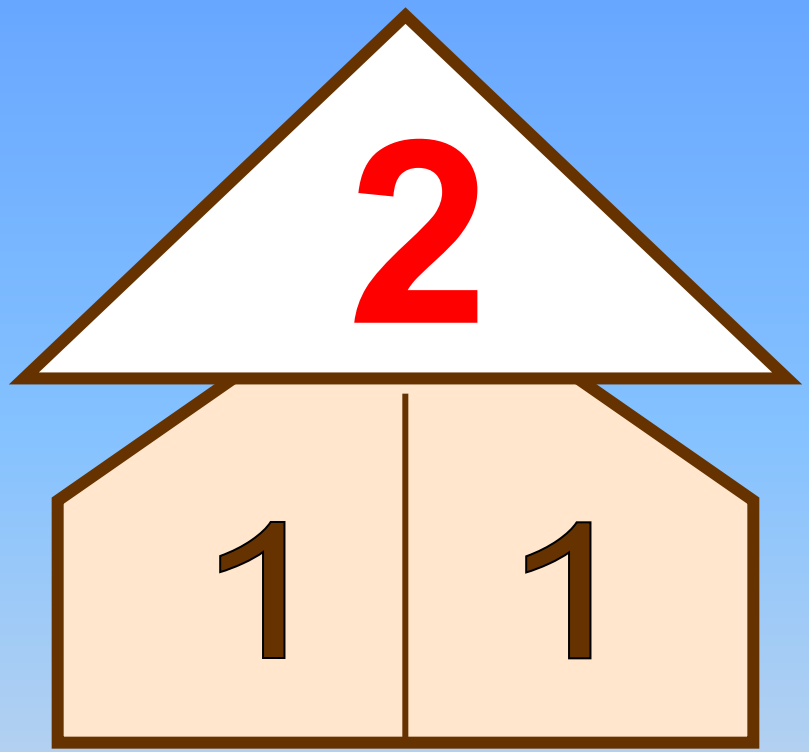
2
1
1

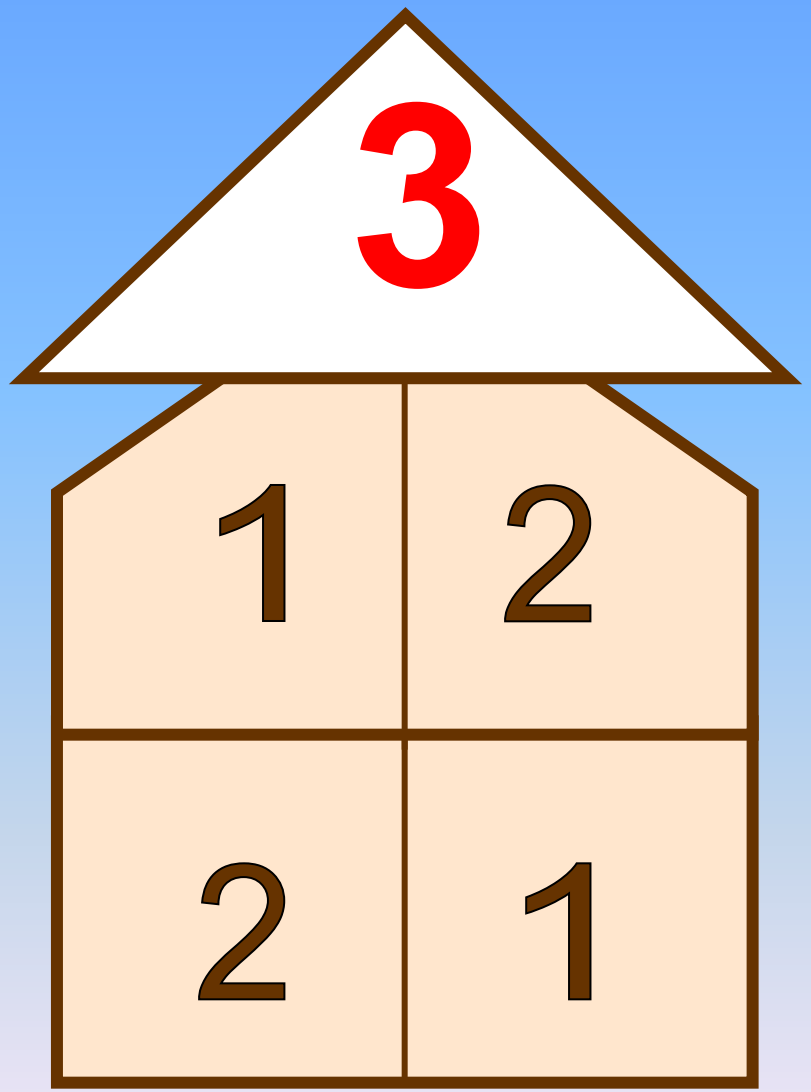
3
1
2
2
1

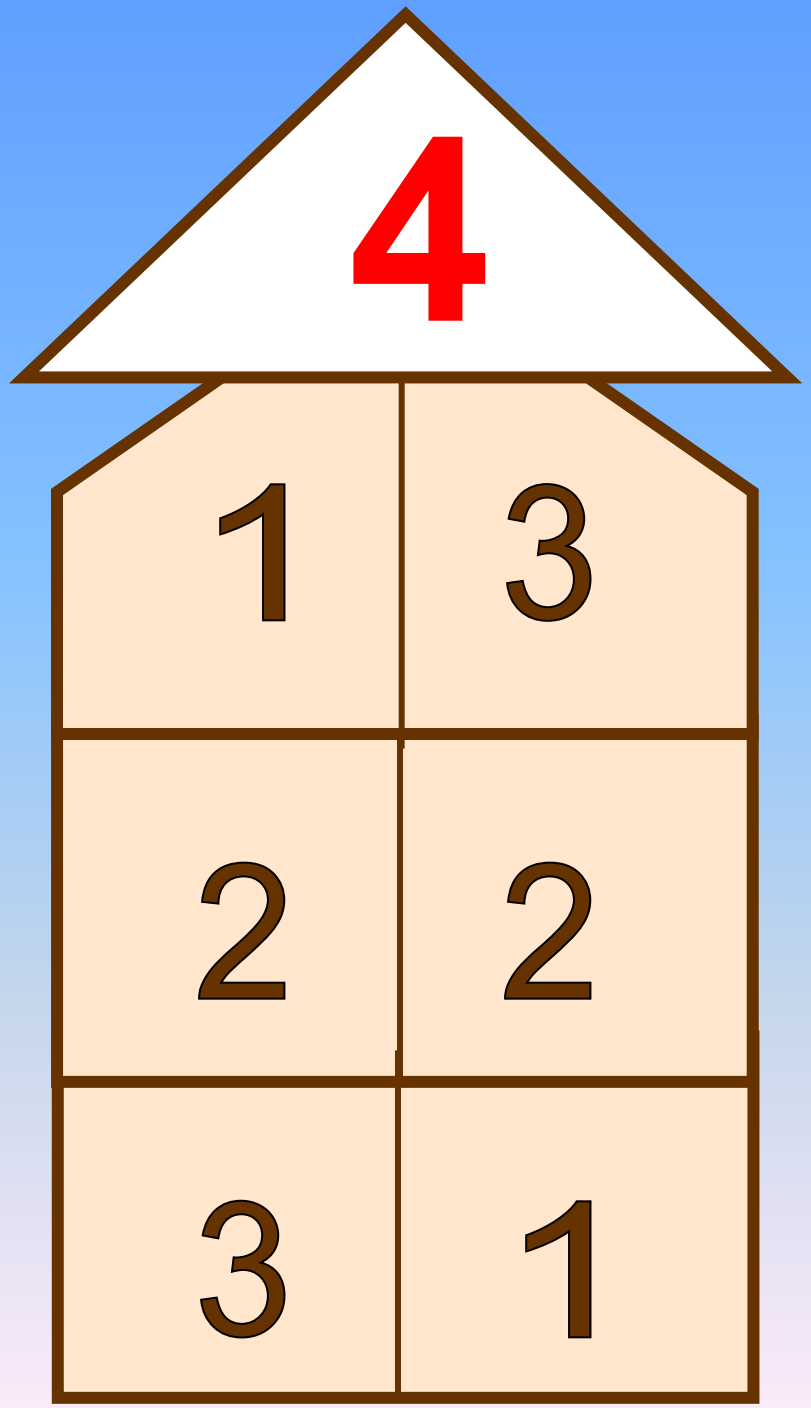
4
1
3
2
2
3
1

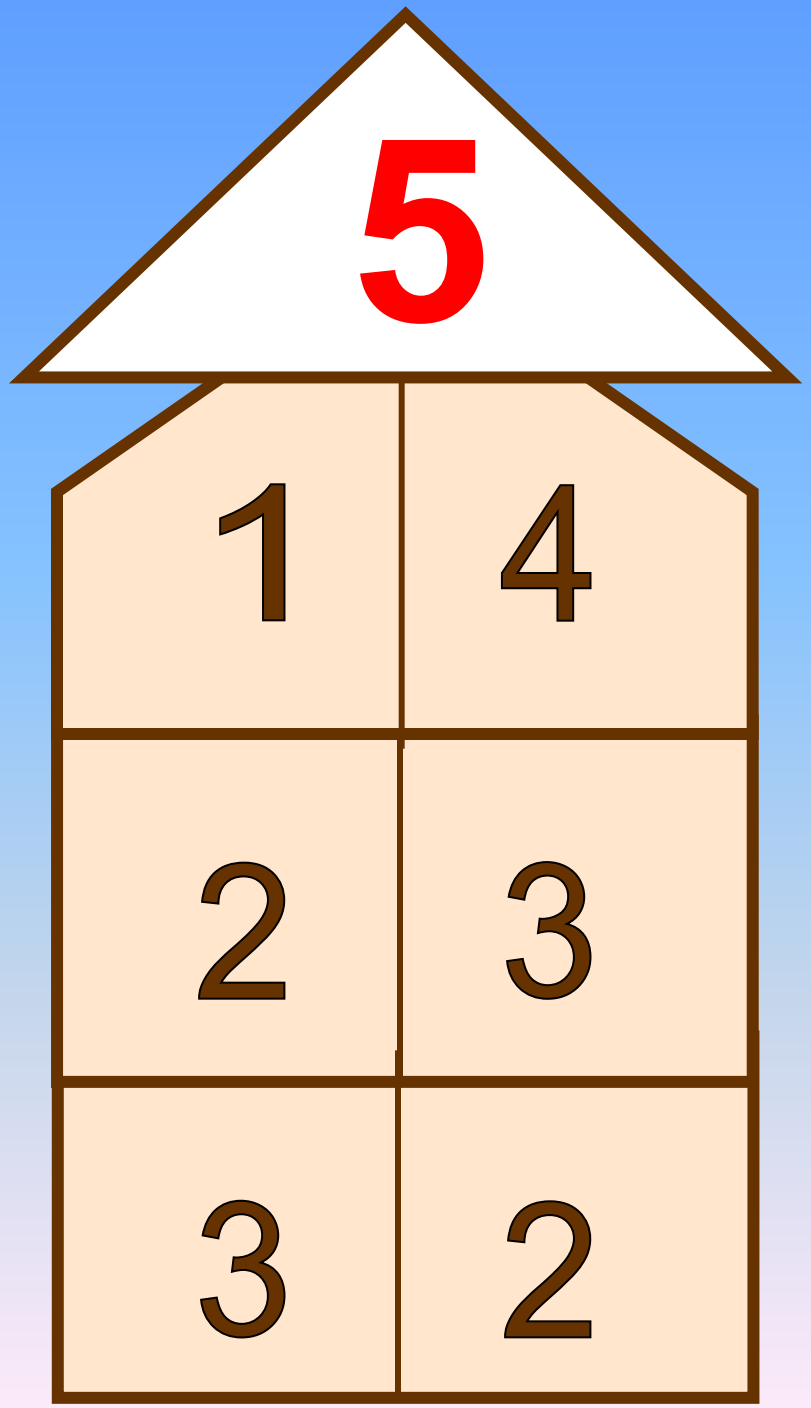
5
1
4
2
3
3
2

- Сколько? Запиши.

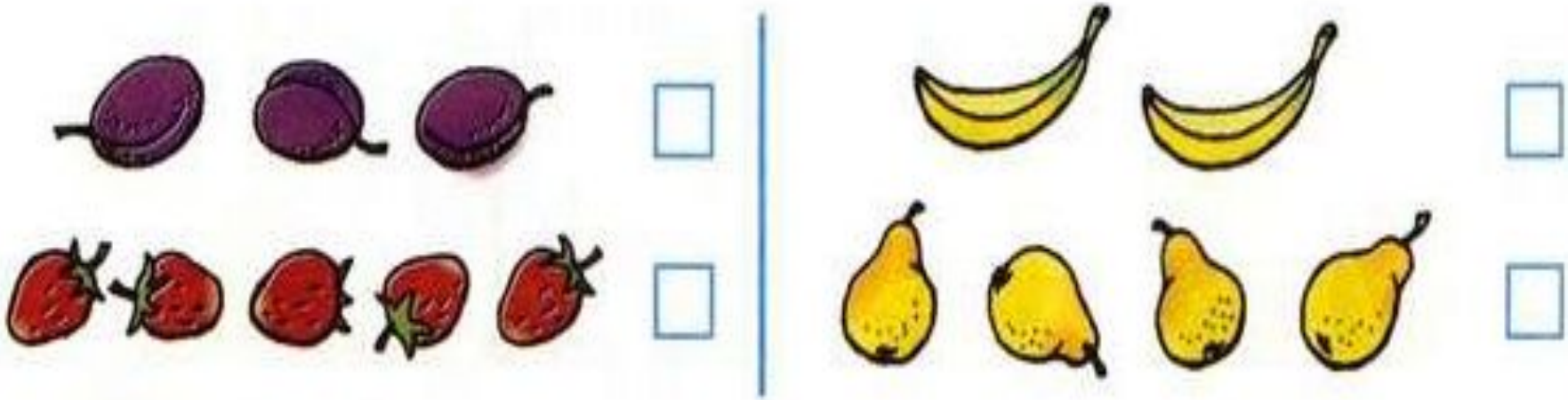

- Нарисуй в каждой строке столько фигур, сколько указано цифрой.

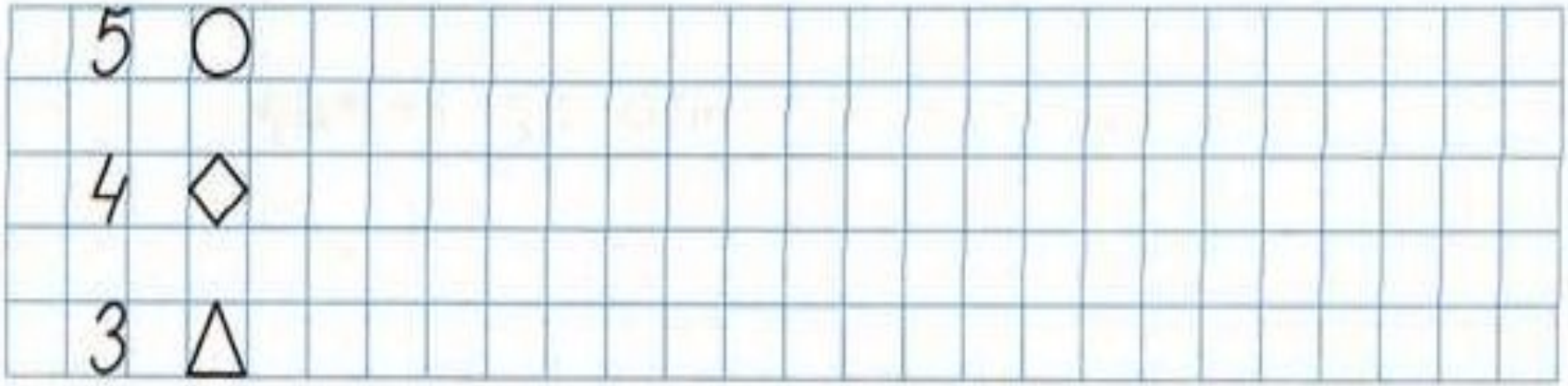

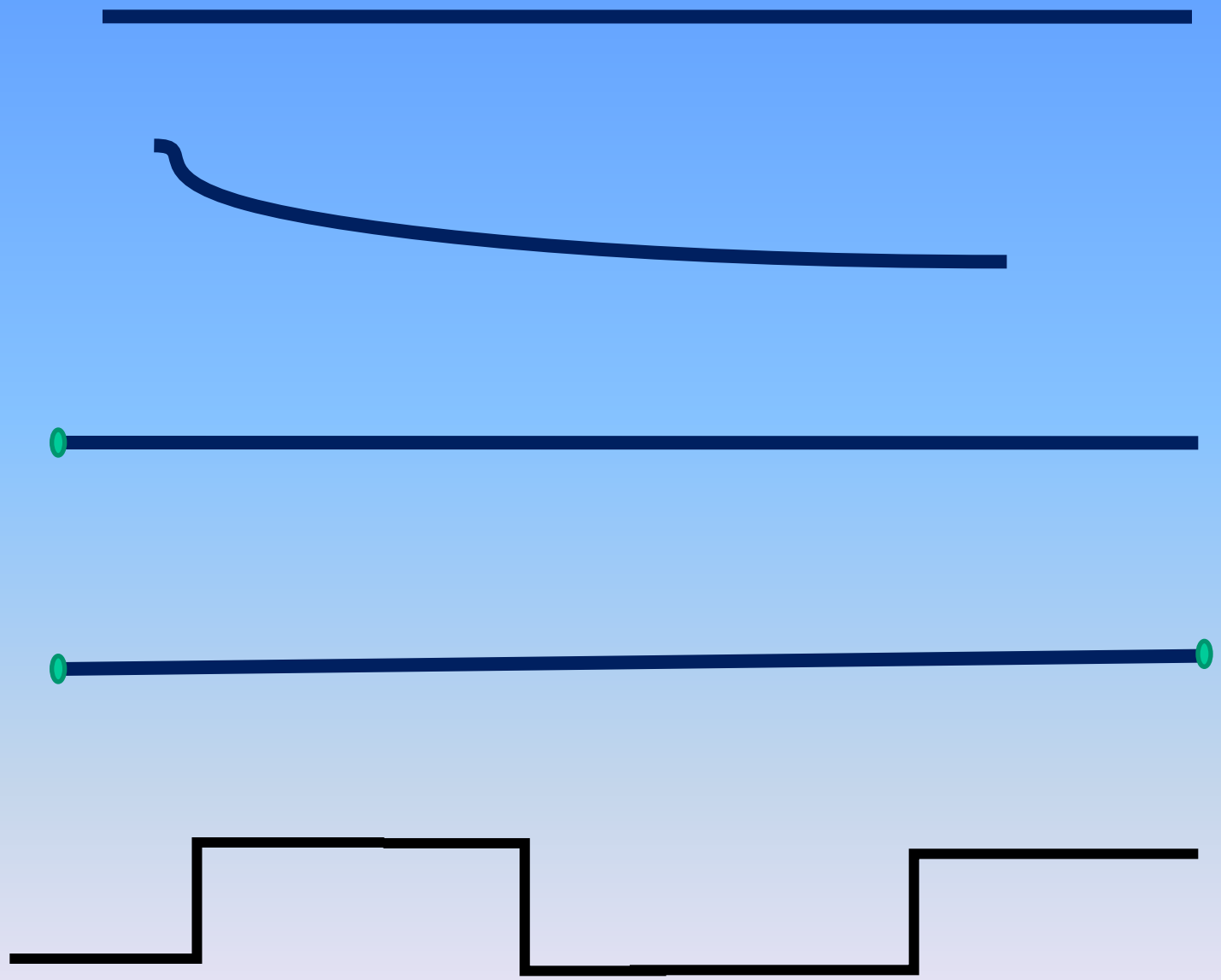

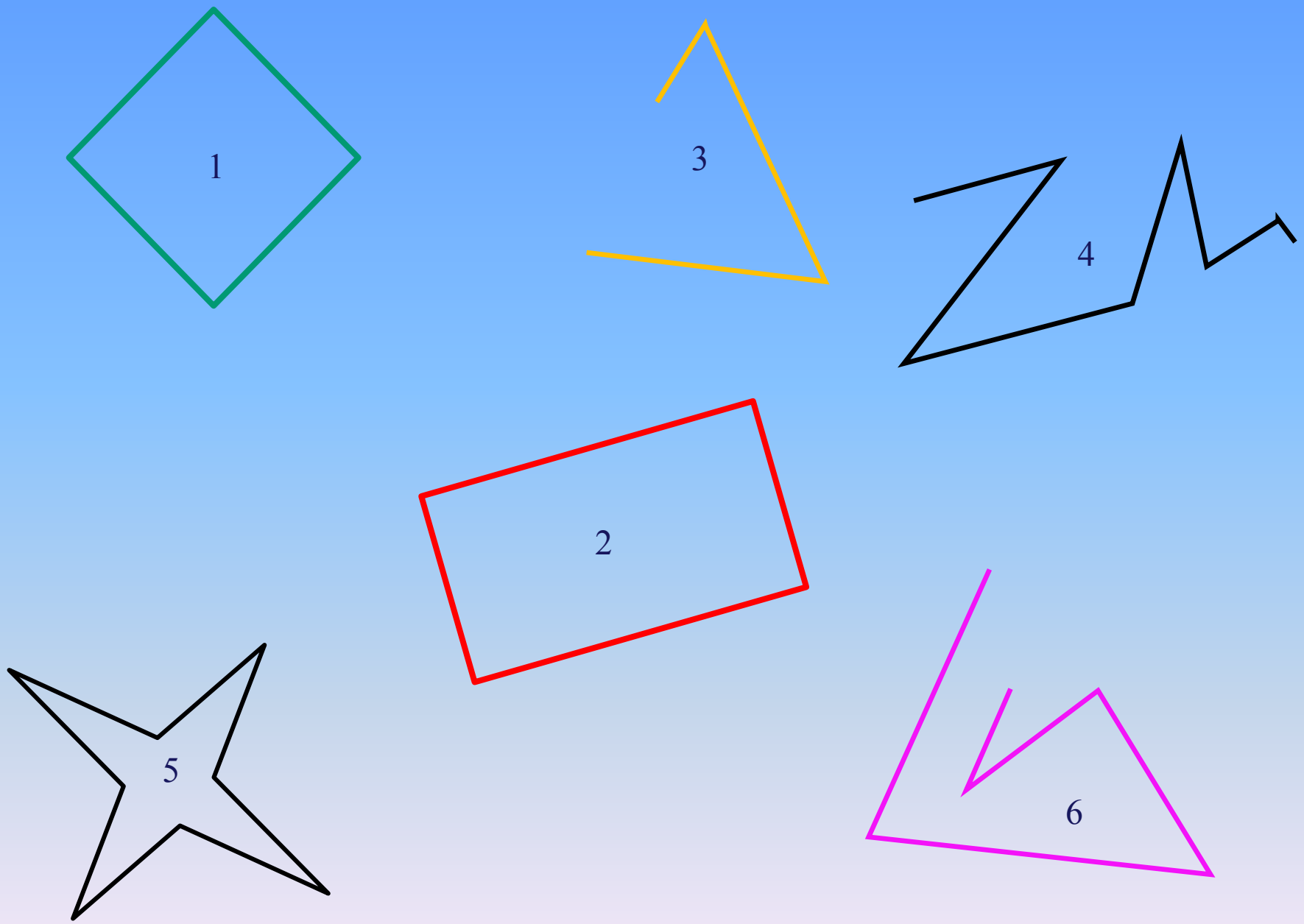
1
3
4
2
5
6

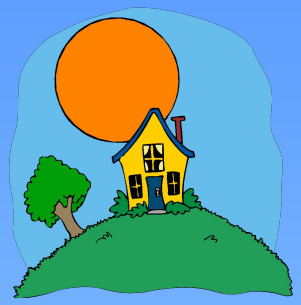

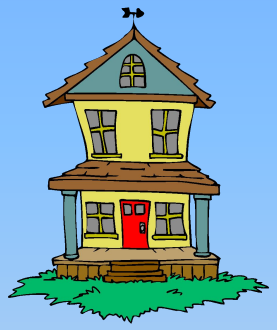

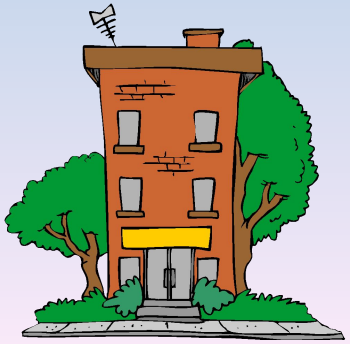

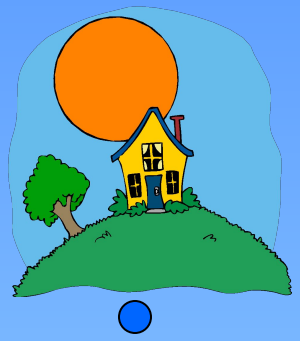

Жили-были три подружки
В разных домиках своих.
Три весёлых хохотушки –
Точками все звали их.

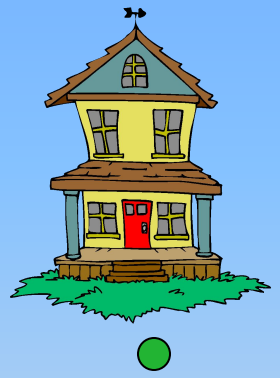

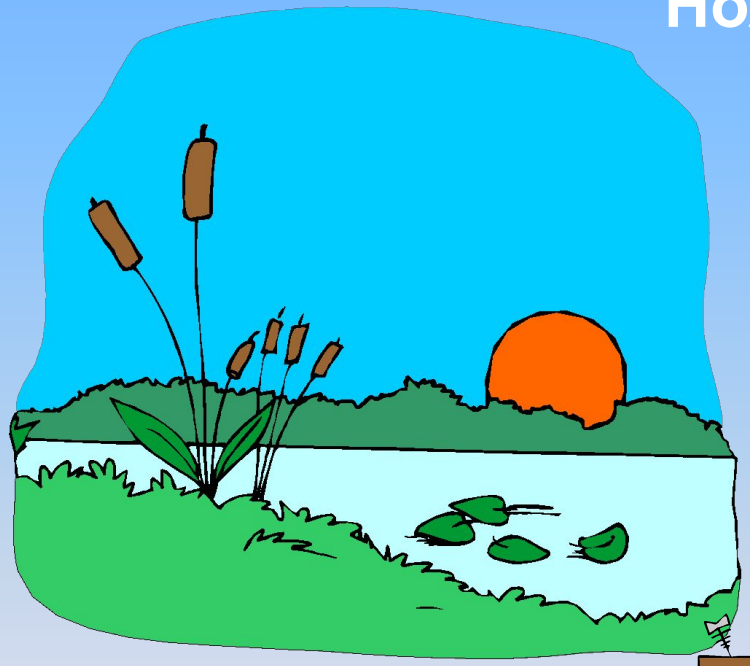

Между этими домами

Реки длинные текли.

Точки очень не хотели

Ножки промочить свои.

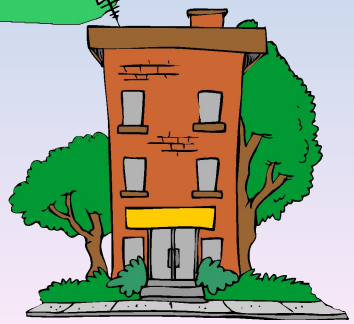

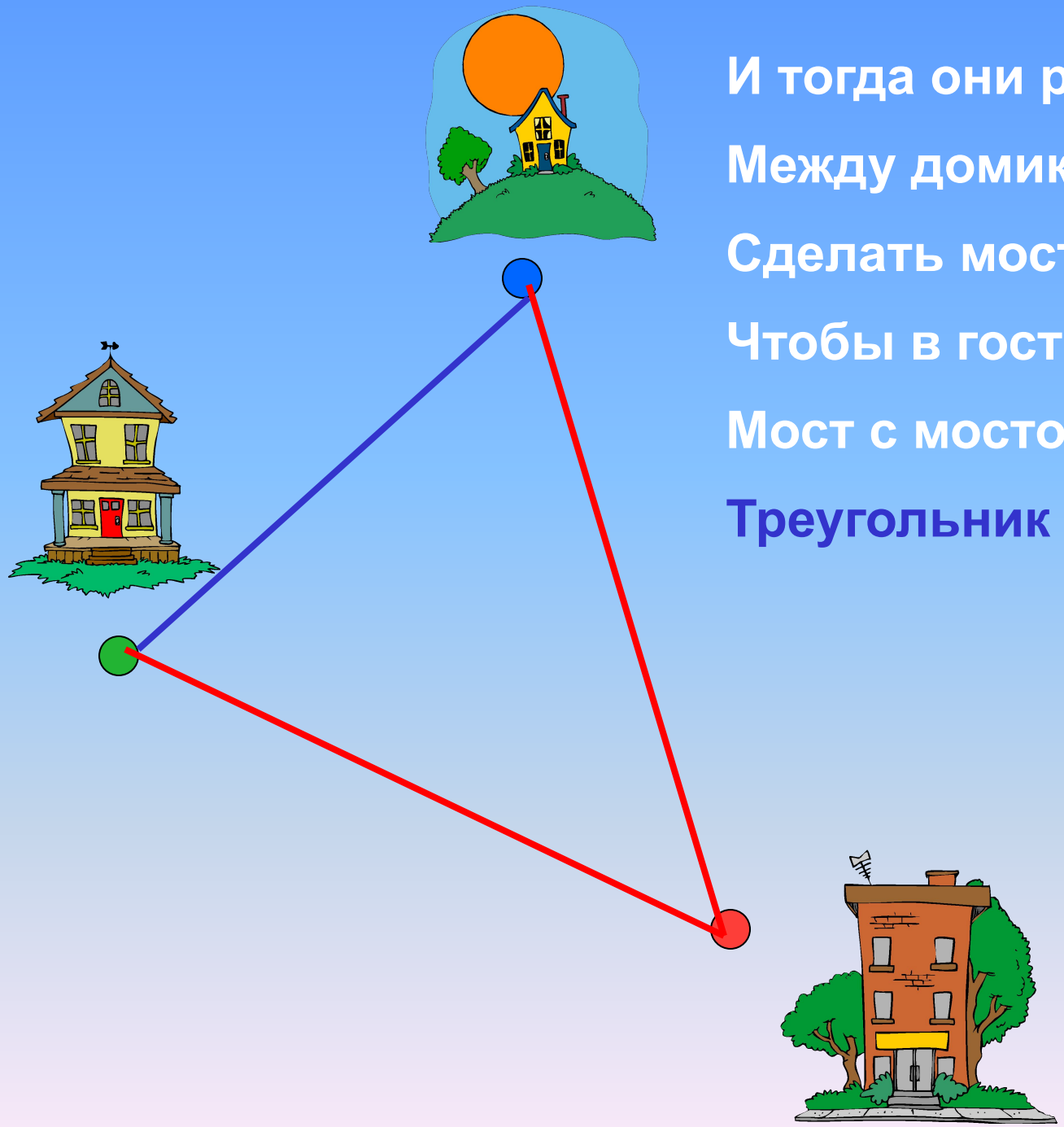

И тогда они решили
Между домиками взять,
Сделать мостики большие ,
Чтобы в гости прибегать.
Мост с мостом соединился,
Треугольник получился.

Добро пожаловать в королевство Многоугольников!

Однажды в королевство Многоугольников постучались:

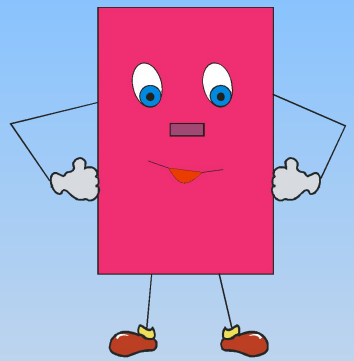

прямоугольник

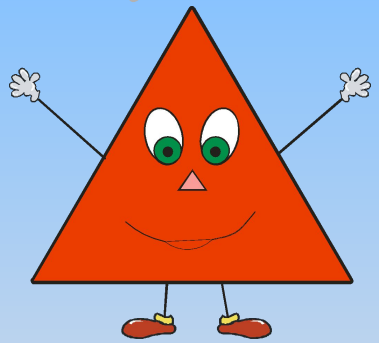

треугольник

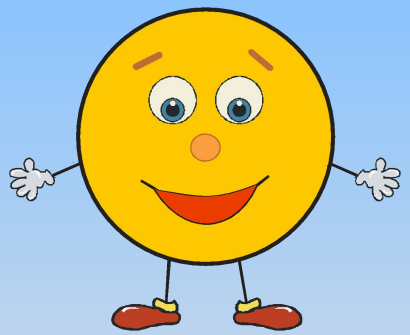

круг

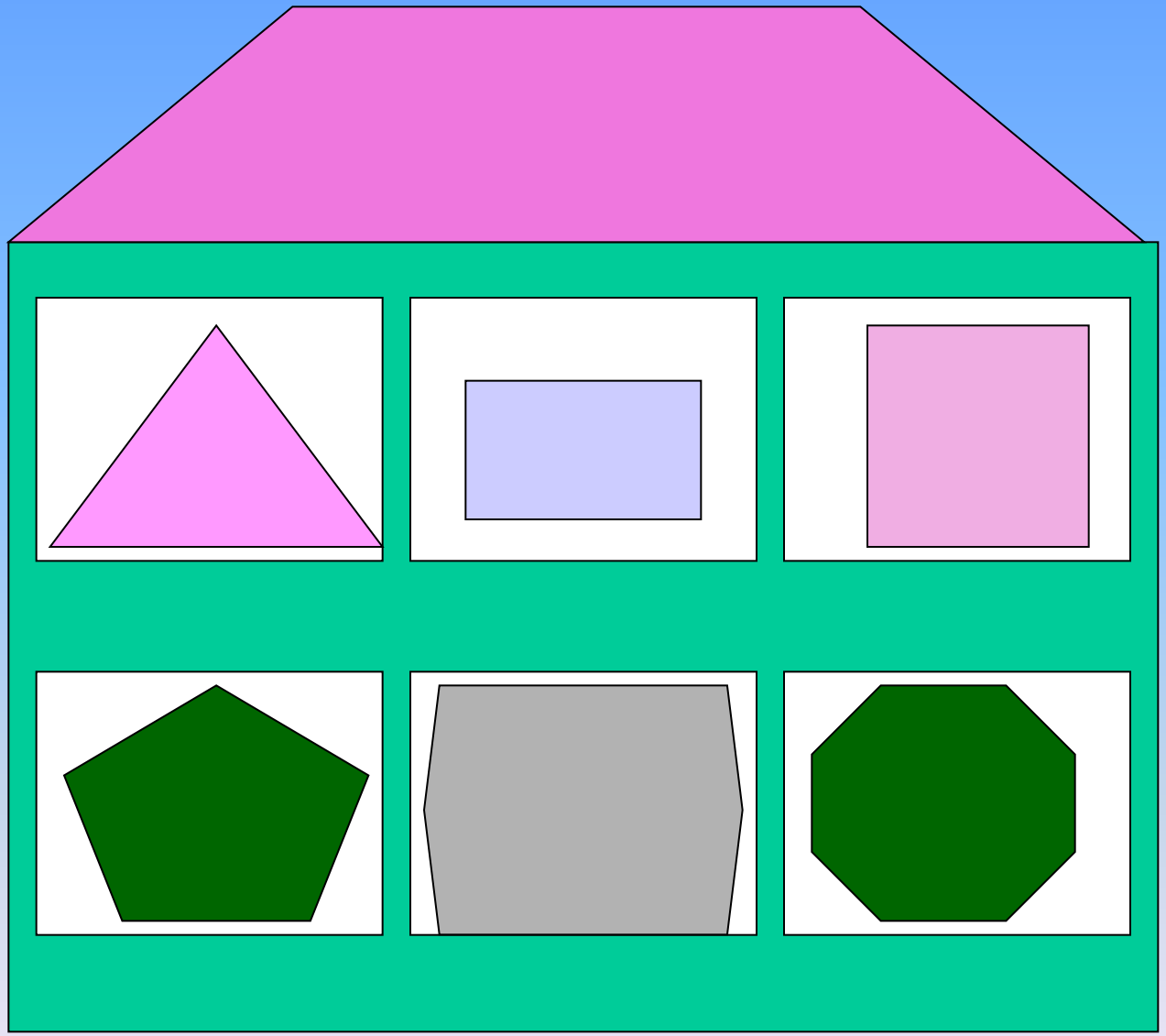

Кого из них не пропустили в королевство? Почему? Сформулируйте определение многоугольника.

треугольники

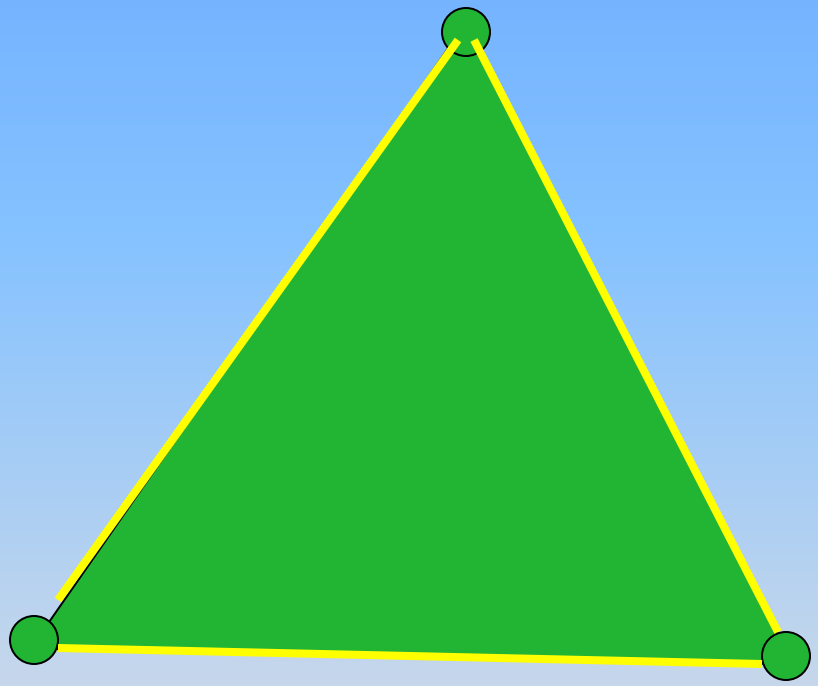

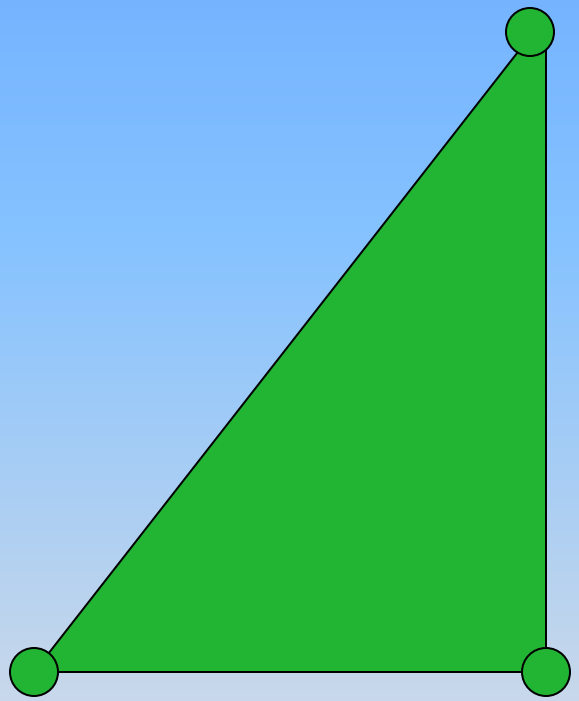

четырёхугольники

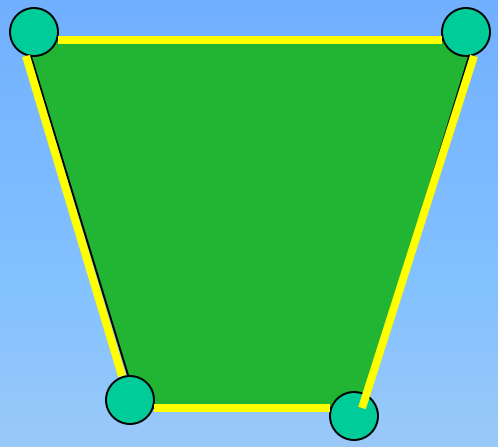

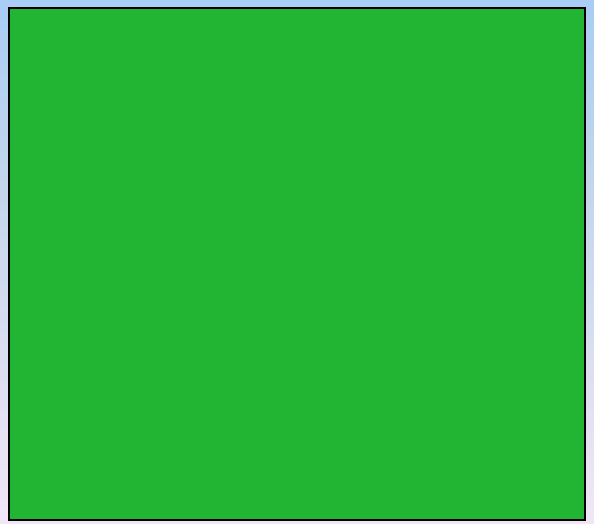

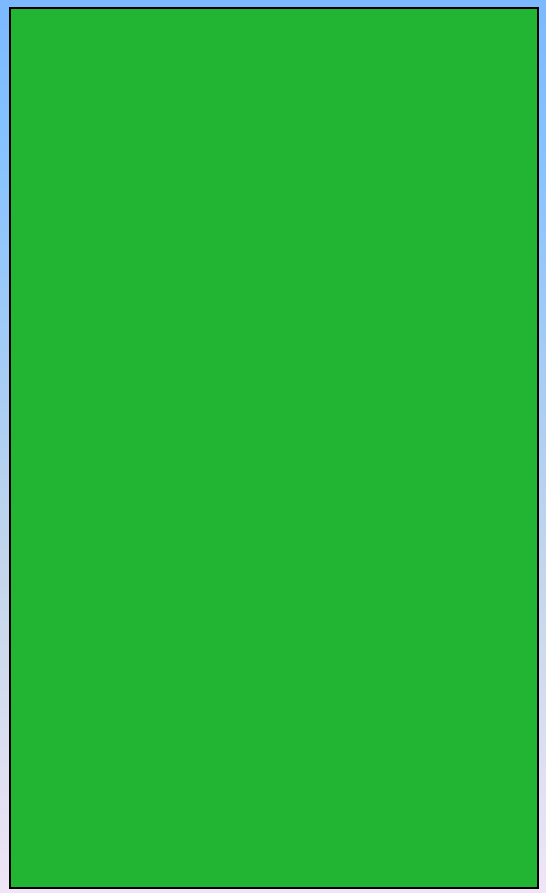

пятиугольник

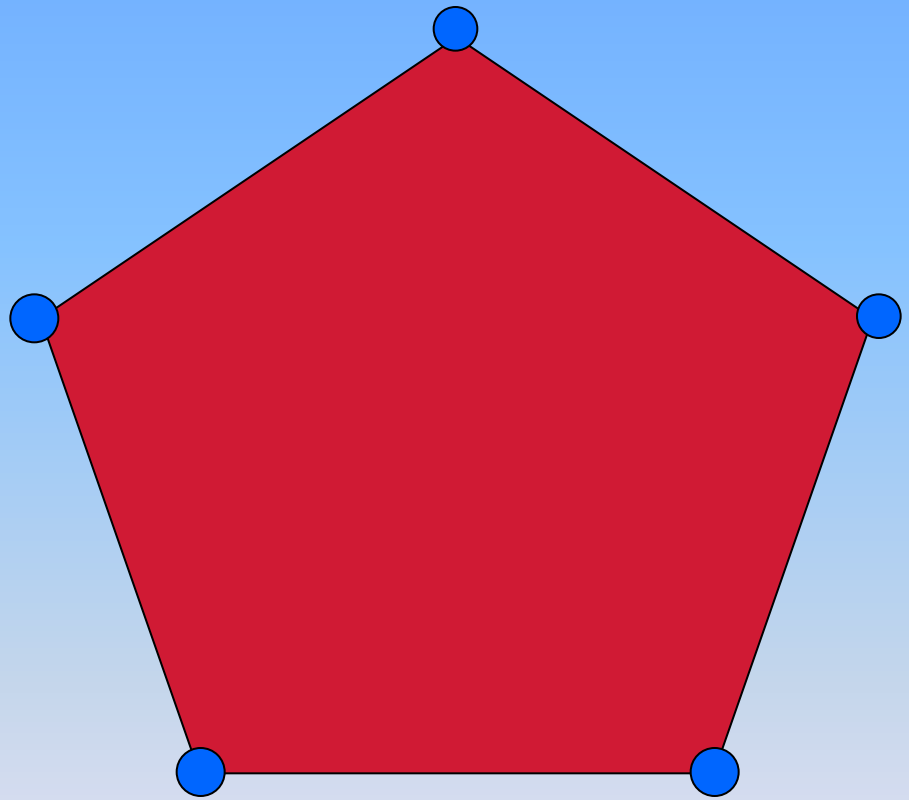

шестиугольник

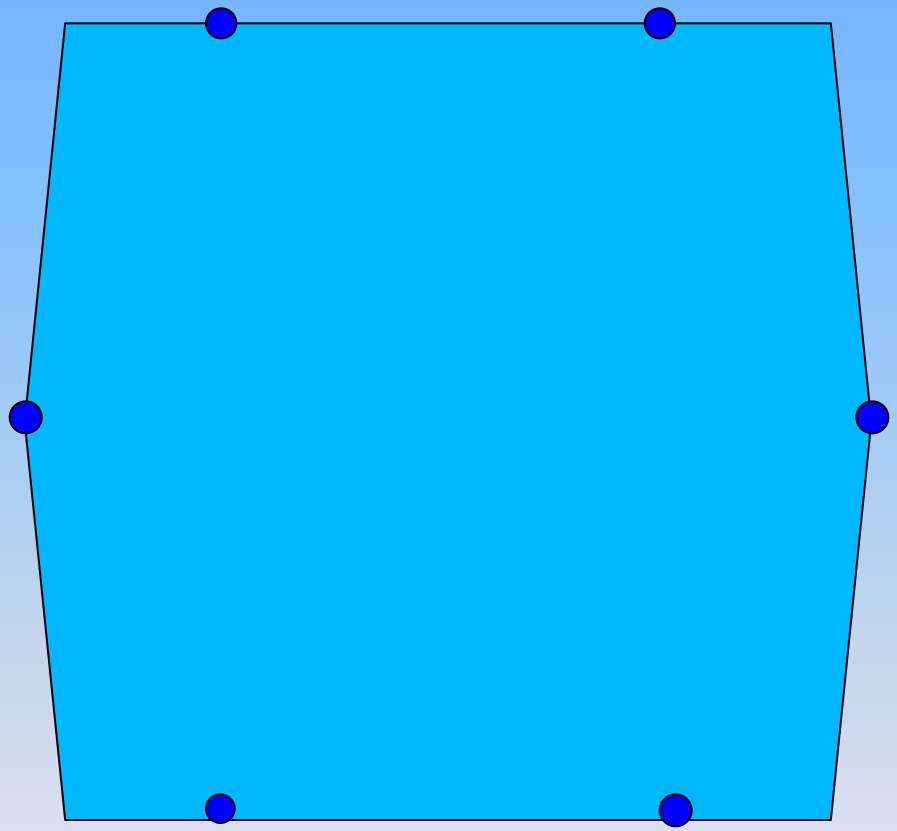

многоугольники

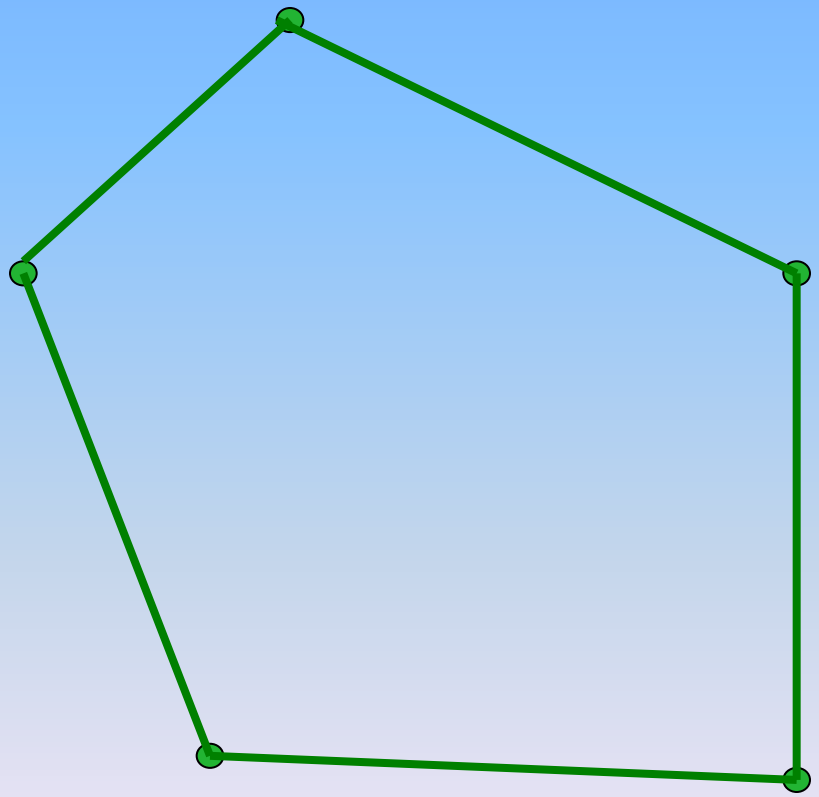

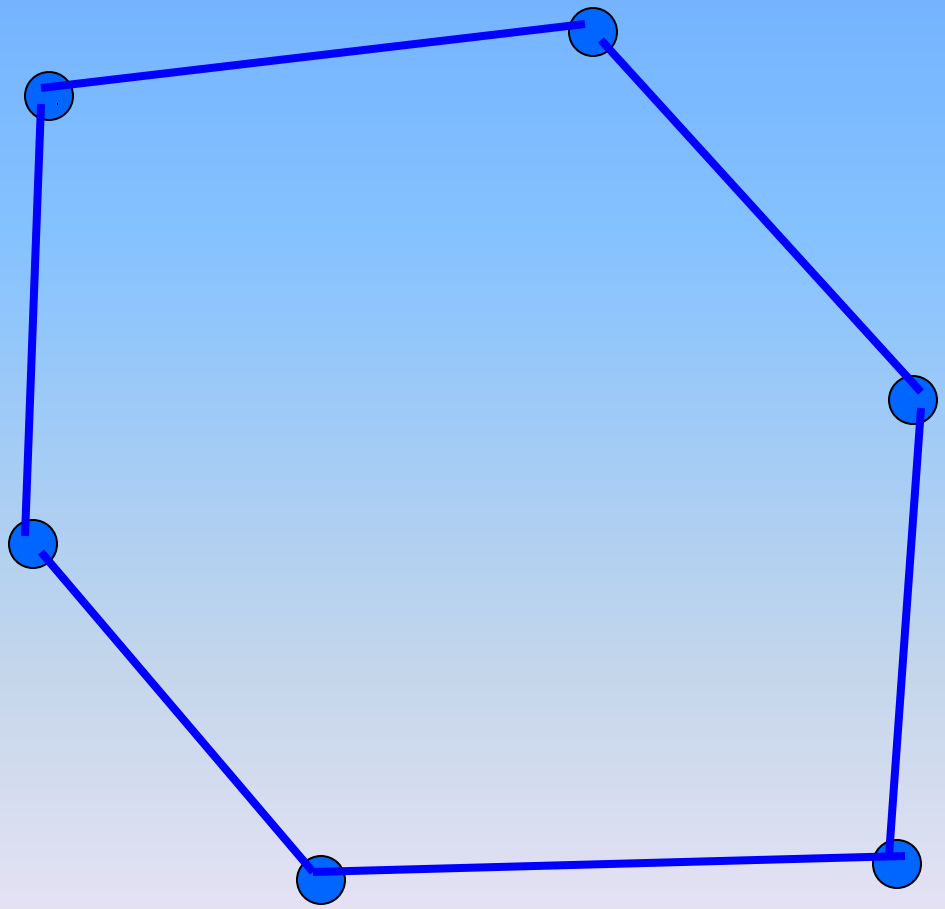

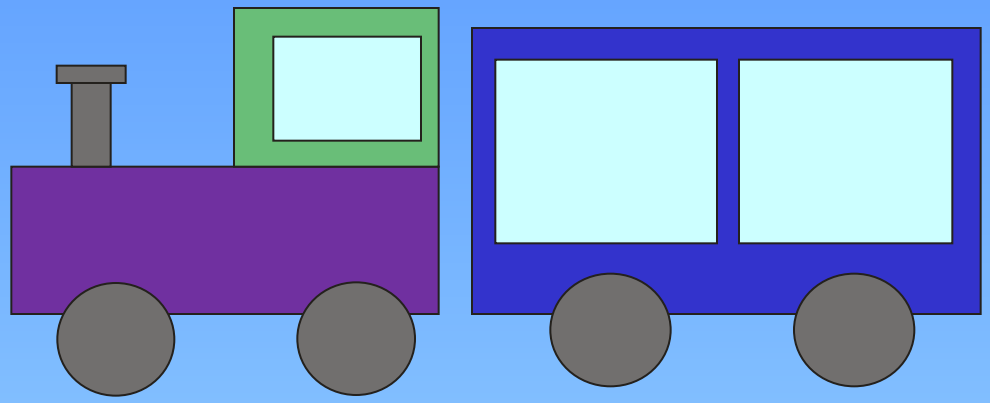

Назови все геометрические фигуры

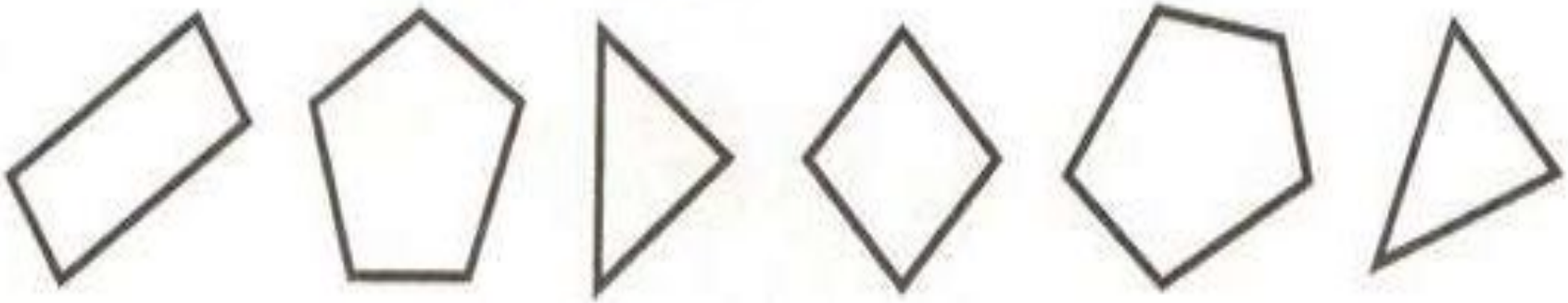

Раскрась все пятиугольники синим цветом, а все треугольники красным.

Отдыхай-ка

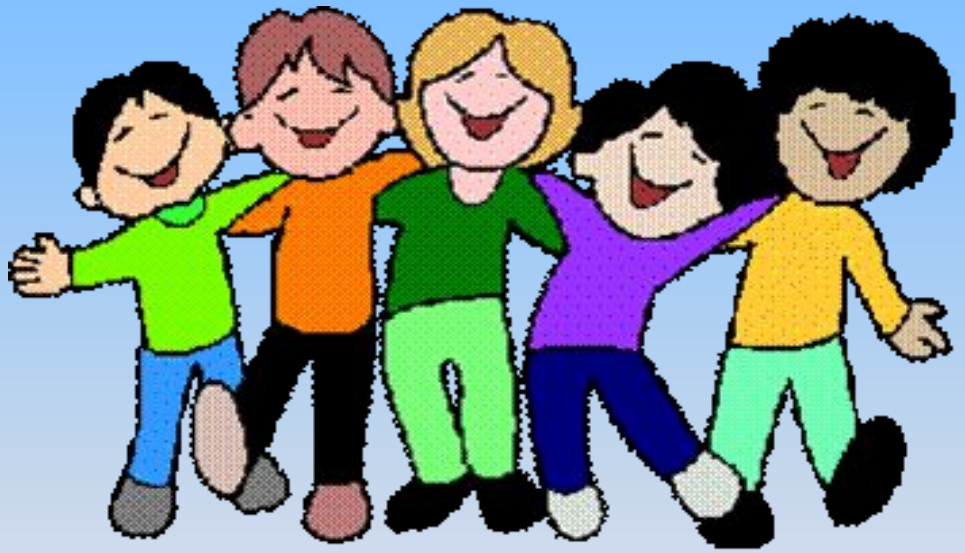

Сосчитай все многоугольники

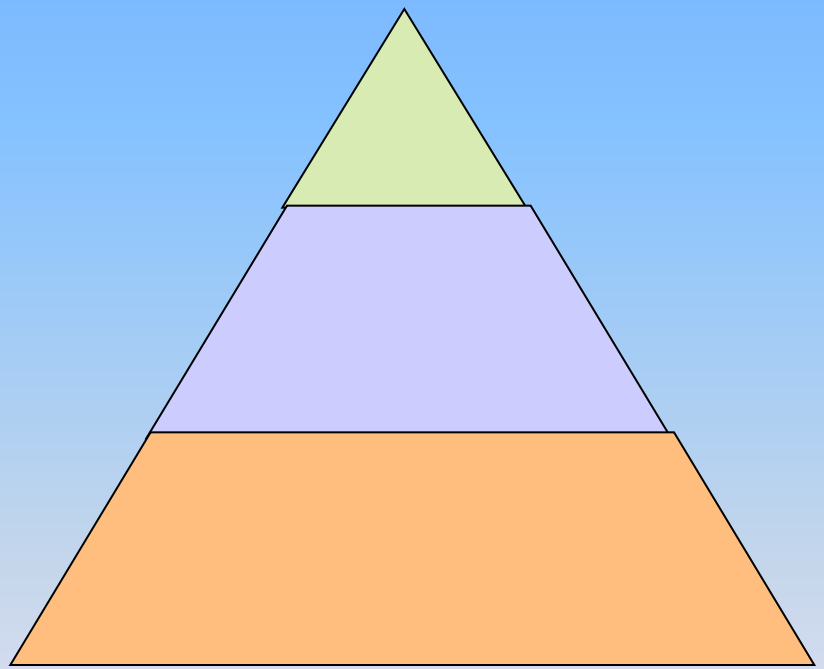

Сравни числа. Поставь правильно знак

5 7

>

<

Нажми на знак

Сравни числа. Поставь правильно знак

6 3

>

<

Нажми на знак

Сравни числа. Поставь правильно знак

8 9

>

<

Нажми на знак

Сравни числа. Поставь правильно знак

7 5

>

<

Нажми на знак

Сравни числа. Поставь правильно знак

2 4

>

<

Нажми на знак

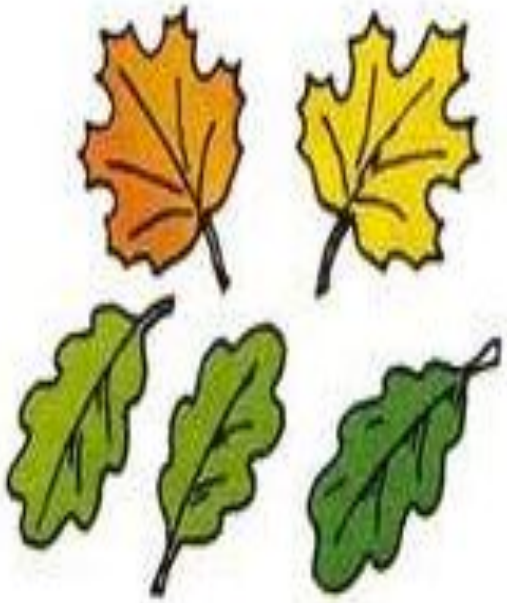

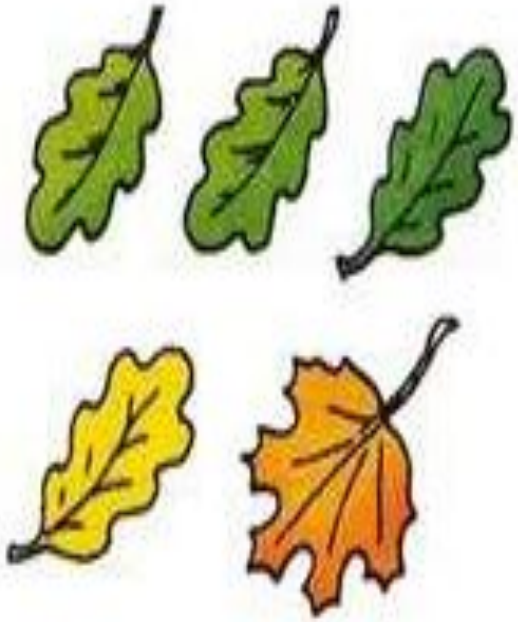

Выбери для каждого рисунка свою запись.

4 − 2 =

4 + 1 =

3 + 2 =

5 − 1 =

5 > 2	1	4	2 + 1	3	2	3 − 1
3 < 4	3	5	4 − 1	3	3	2 + 2

Что мы узнали?
Что повторили?

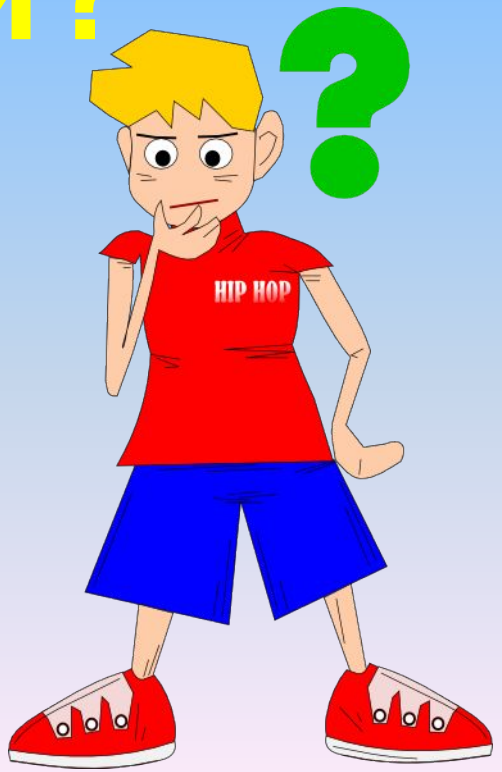

Оцени свою работу на уроке.

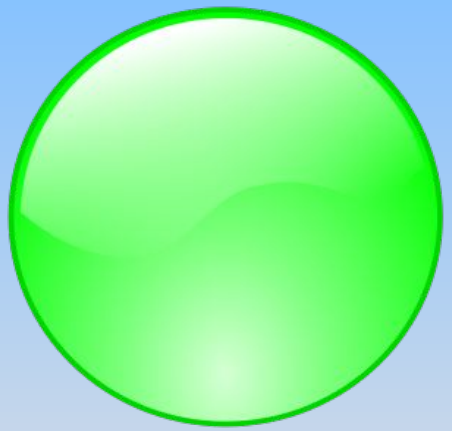

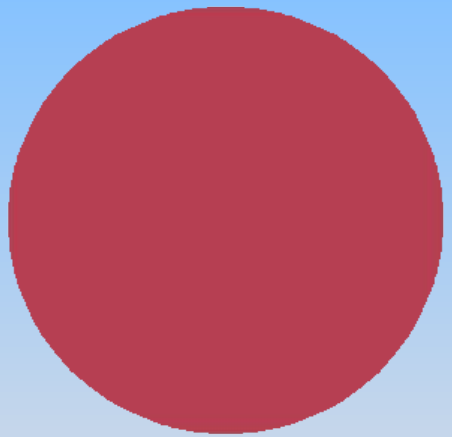

Наше настроение

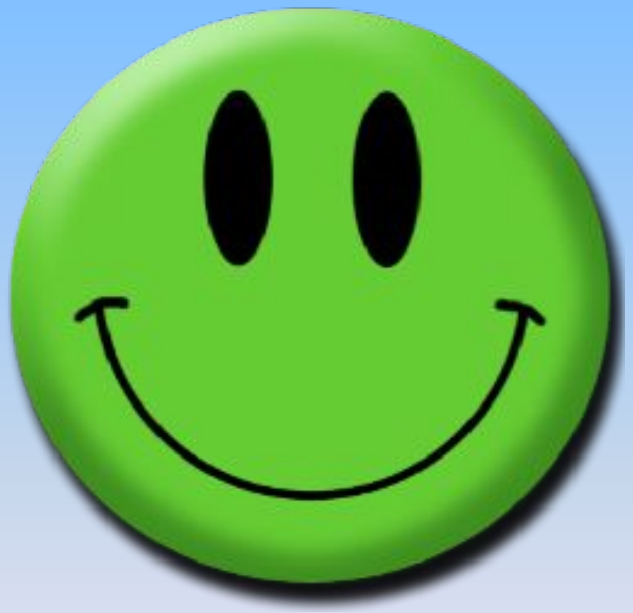

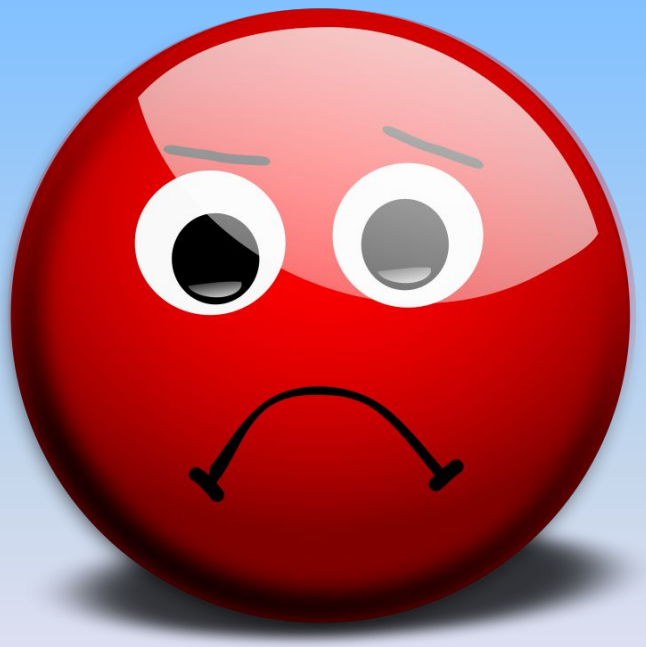