# «Моя математика» 1 класс

Урок 11

## Тема урока: «Число один. Цифра 1.Один и много»

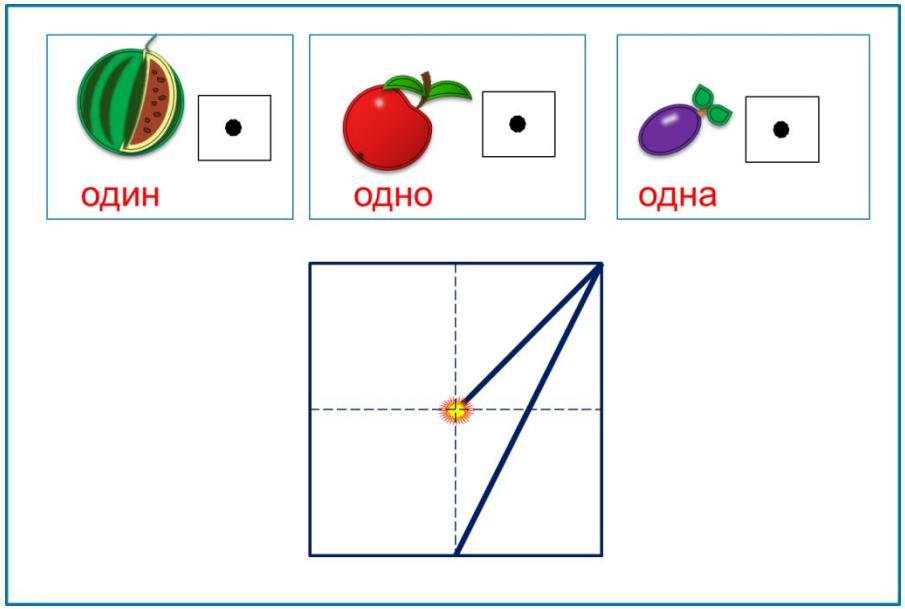


*Автор презентации*
*Татузова Анна Васильевна*
*http://avtatuzova.ru*
*учитель школы № 1702*
*г. Москвы*

***Советы учителю.***

*Презентация к уроку составлена на основе заданий, расположенных в учебнике. Рекомендую открыть учебник на странице с данным уроком, прочитать задания и просмотреть их в данной презентации в режиме демонстрации.*

***Внимание!***

*Некоторые задания можно выполнять интерактивно. Например, продолжить ряд, сравнить или вставить пропущенные числа. Для этого презентацию надо перевести в режим редактирования.*

# Урок 11. Число один. Цифра 1. Один и много

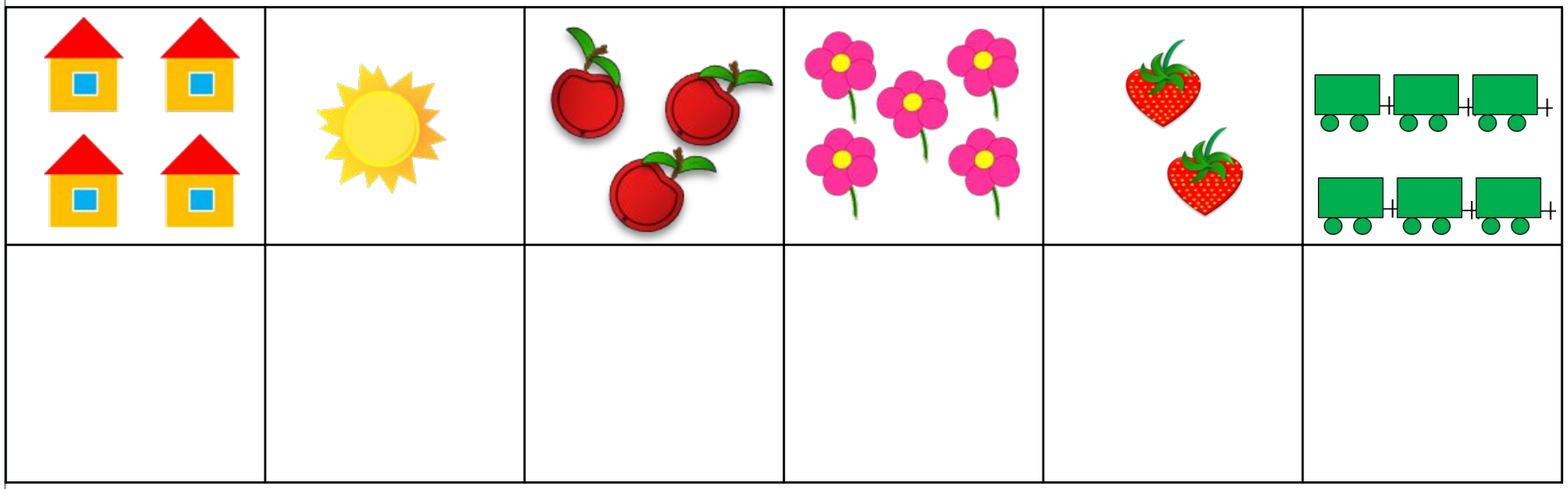

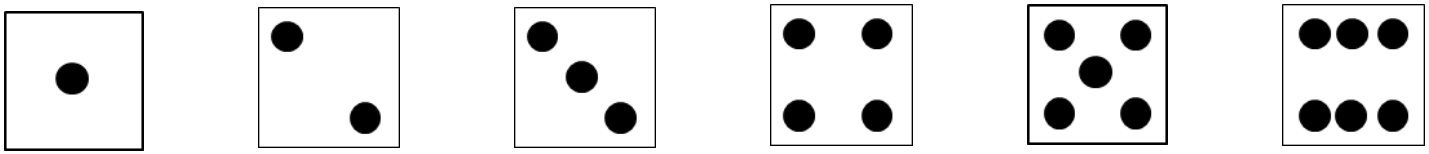

Повторение. Поставить числовые карточки под рисунками так, чтобы число на карточке рассказывало, сколько предметов на рисунке.

***Внимание!***

*Данное задание можно выполнять интерактивно. Для этого презентацию надо перевести в режим редактирования.*

# Урок 11. Число один. Цифра 1. Один и много

Повторение. Поставить числовые карточки под рисунками так, чтобы число на карточке рассказывало, сколько предметов на рисунке.

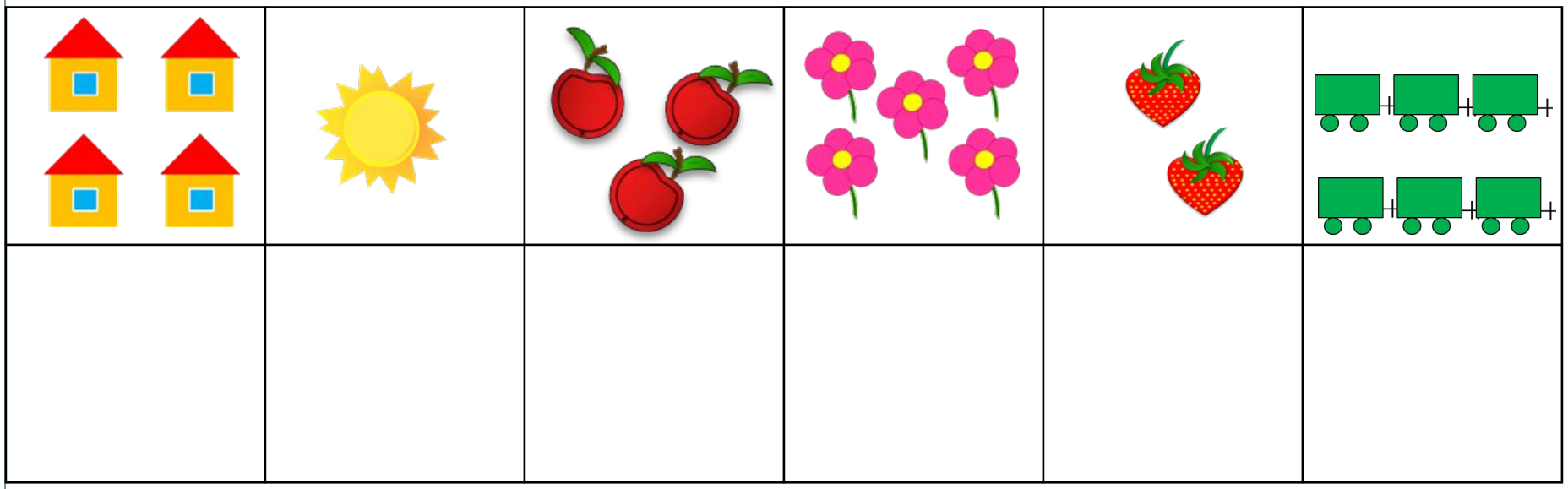

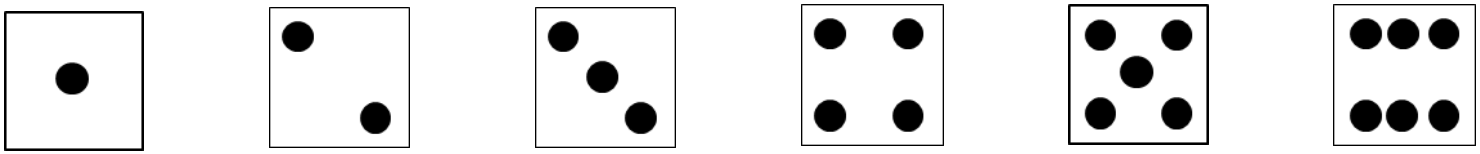

**Проверь!**

# Урок 11. Число один. Цифра 1.Один и много



**1.**

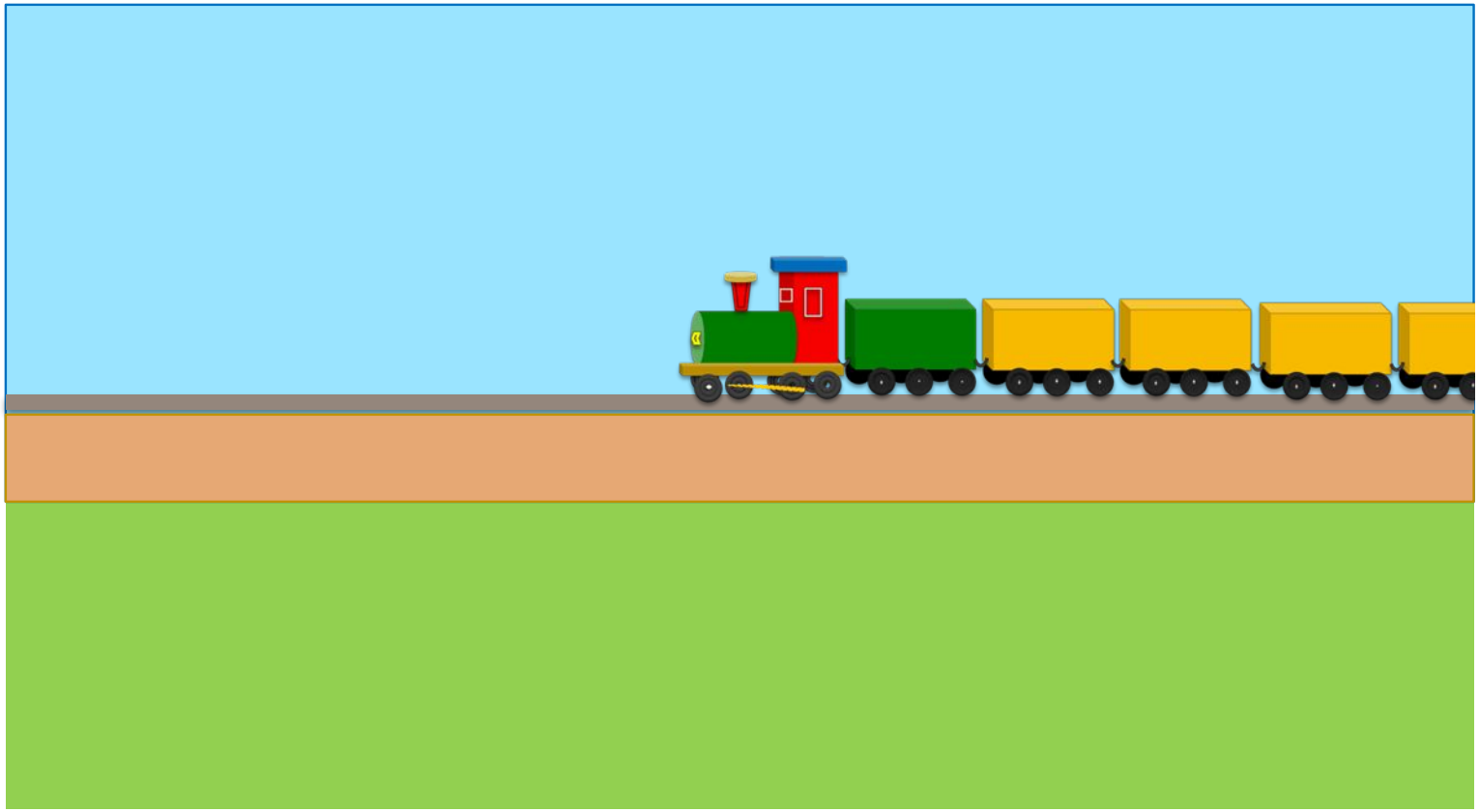

Помоги Пете сосчитать вагоны на рисунке. Сколько зелёных вагонов? Сколько жёлтых?

ОДИН

МНОГО

# Урок 11. Число один. Цифра 1.Один и много



**2.**

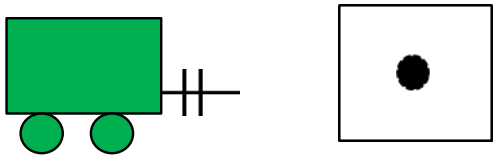

Положи на стол столько же кругов, сколько вагонов на рисунке Пети.

# Урок 11. Число один. Цифра 1.Один и много

**3.** Назови число предметов на каждом рисунке.

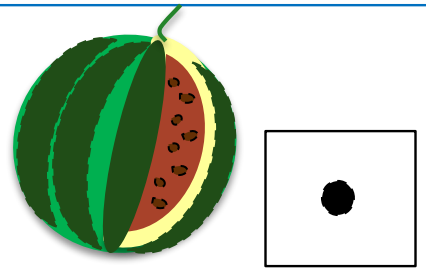

один

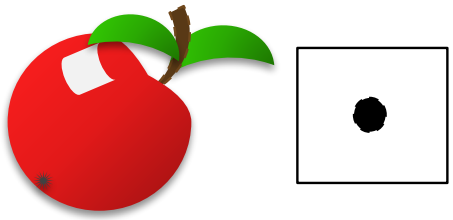

одно

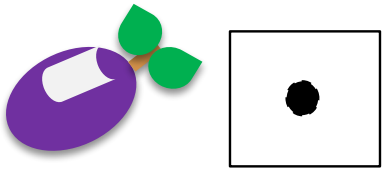

одна

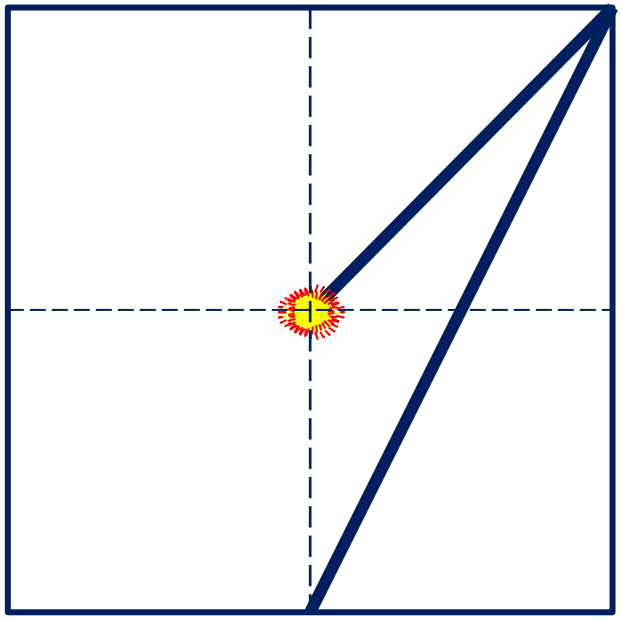

**Число один записывают знаком – цифрой 1.**

# Урок 11. Число один. Цифра 1.Один и много

4.

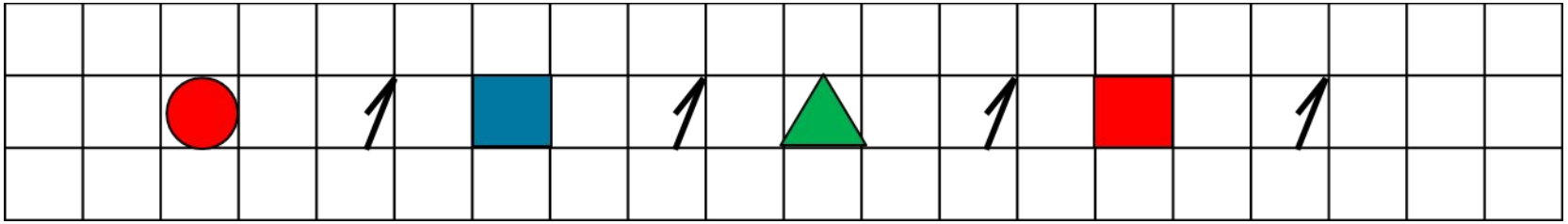

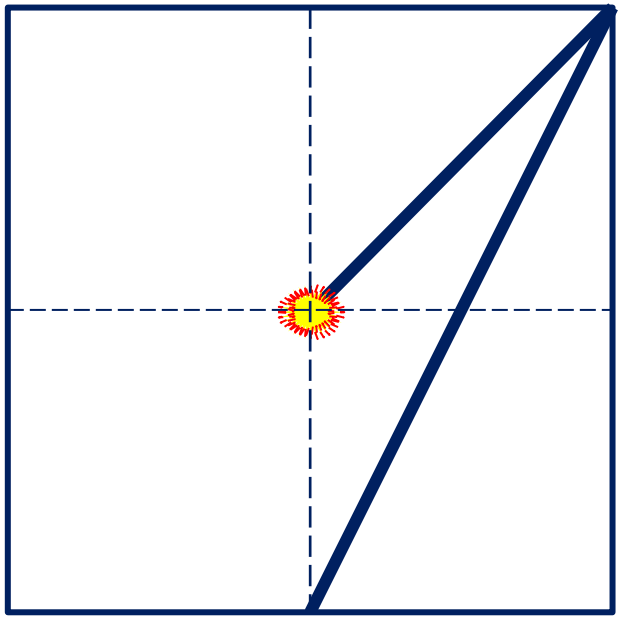

Спиши. Продолжи ряды.

# Урок 11. Число один. Цифра 1.Один и много

**5.** Сколько точек на рисунке справа?

Сколько точек на рисунке слева?

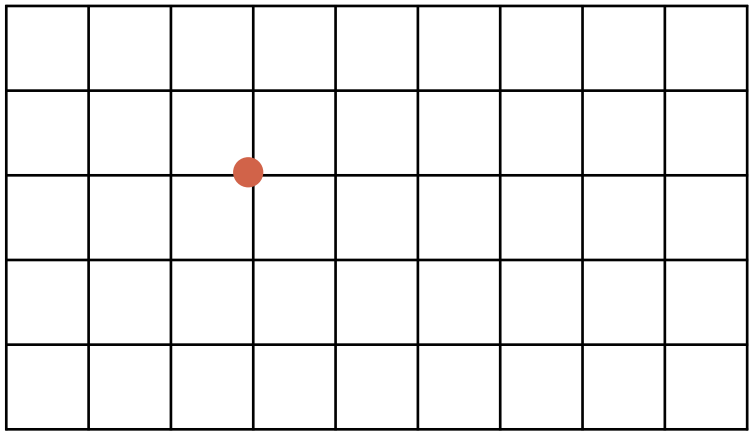

одна

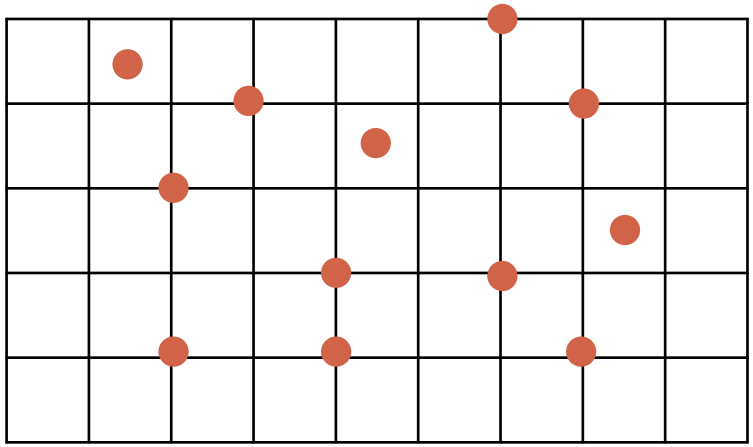

много

- Сравни число точек.

# Урок 11. Число один. Цифра 1.Один и много



**7.**

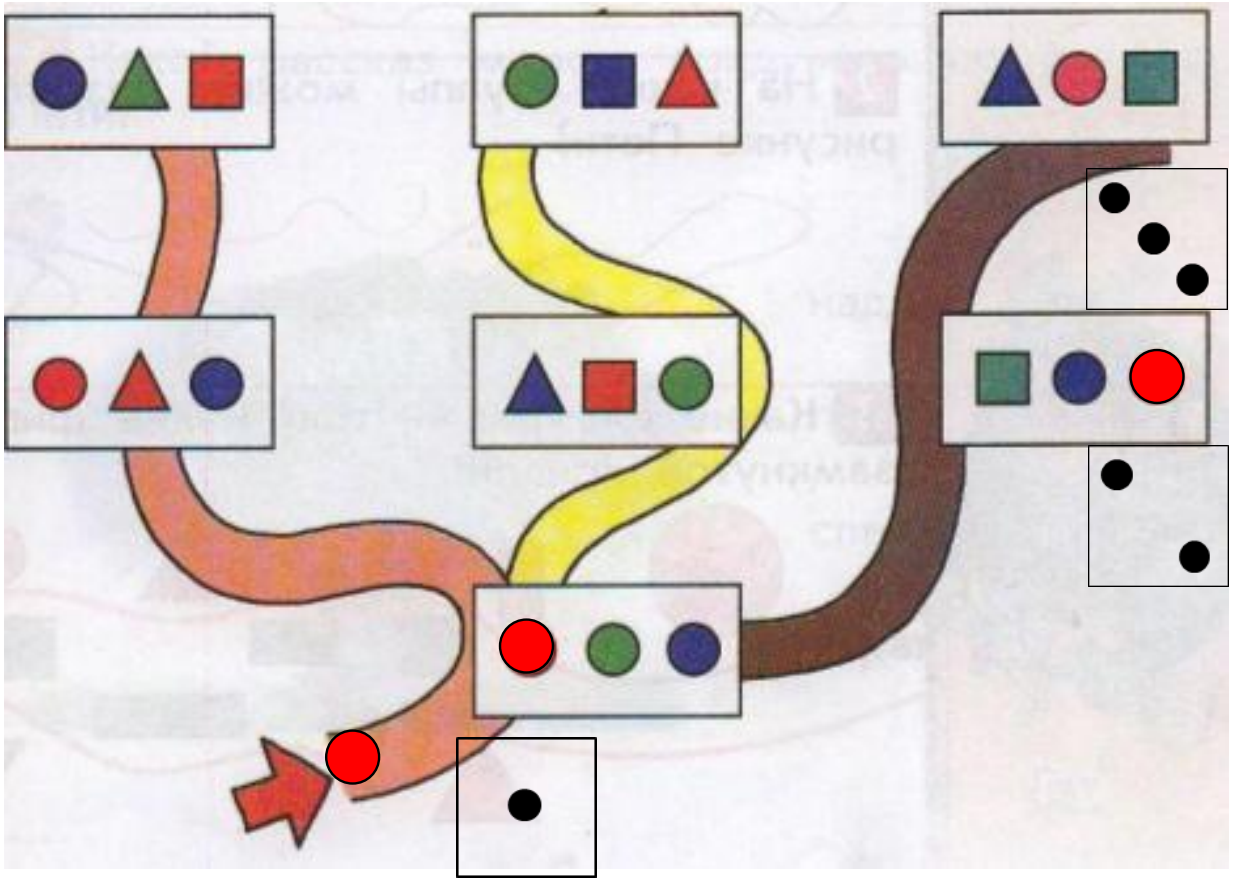

Помоги Кате найти тропинку по которой надо пройти, чтобы набрать наибольшее число красных кругов

# Урок 11. Число один. Цифра 1.Один и много



**7.**

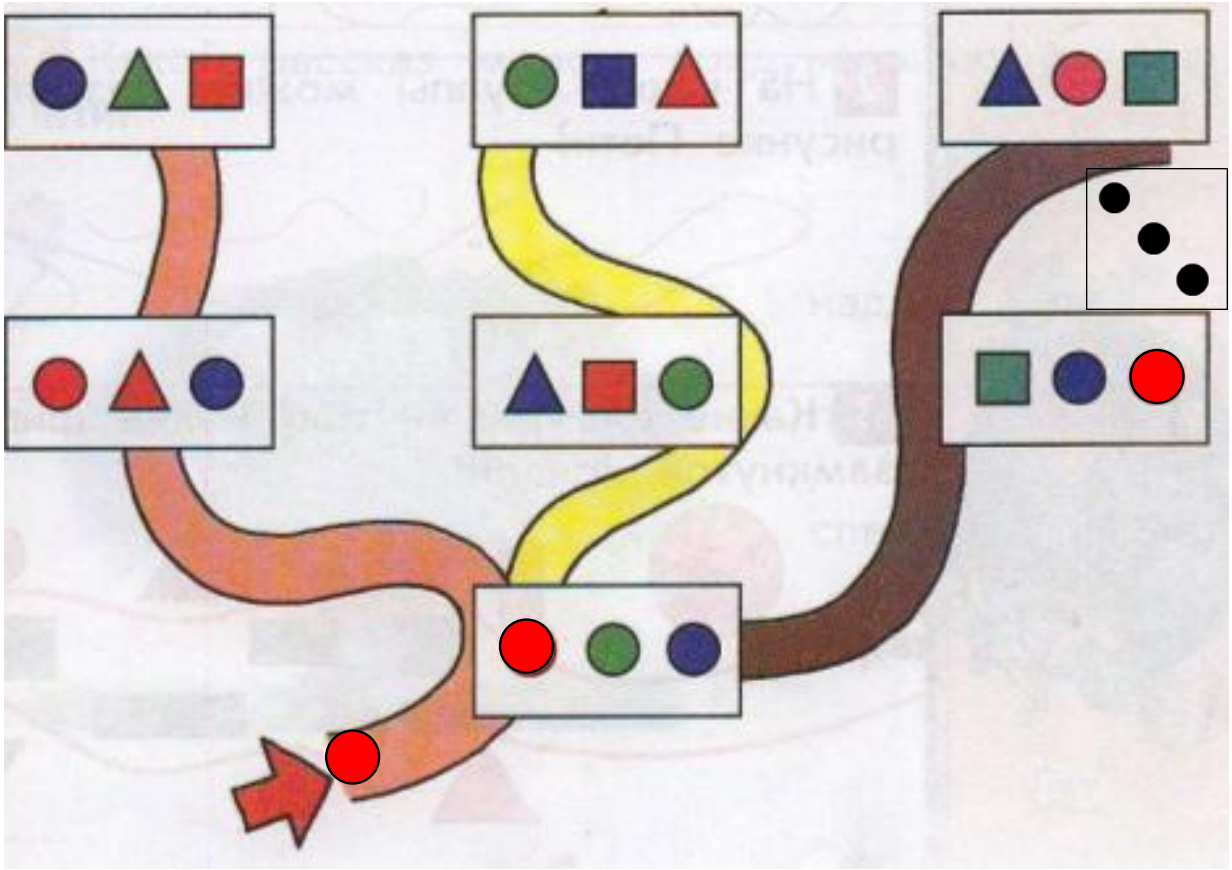

Помоги Кате найти тропинку по которой надо пройти, чтобы набрать наибольшее число красных кругов

# Урок 11. Число один. Цифра 1.Один и много



**7.**

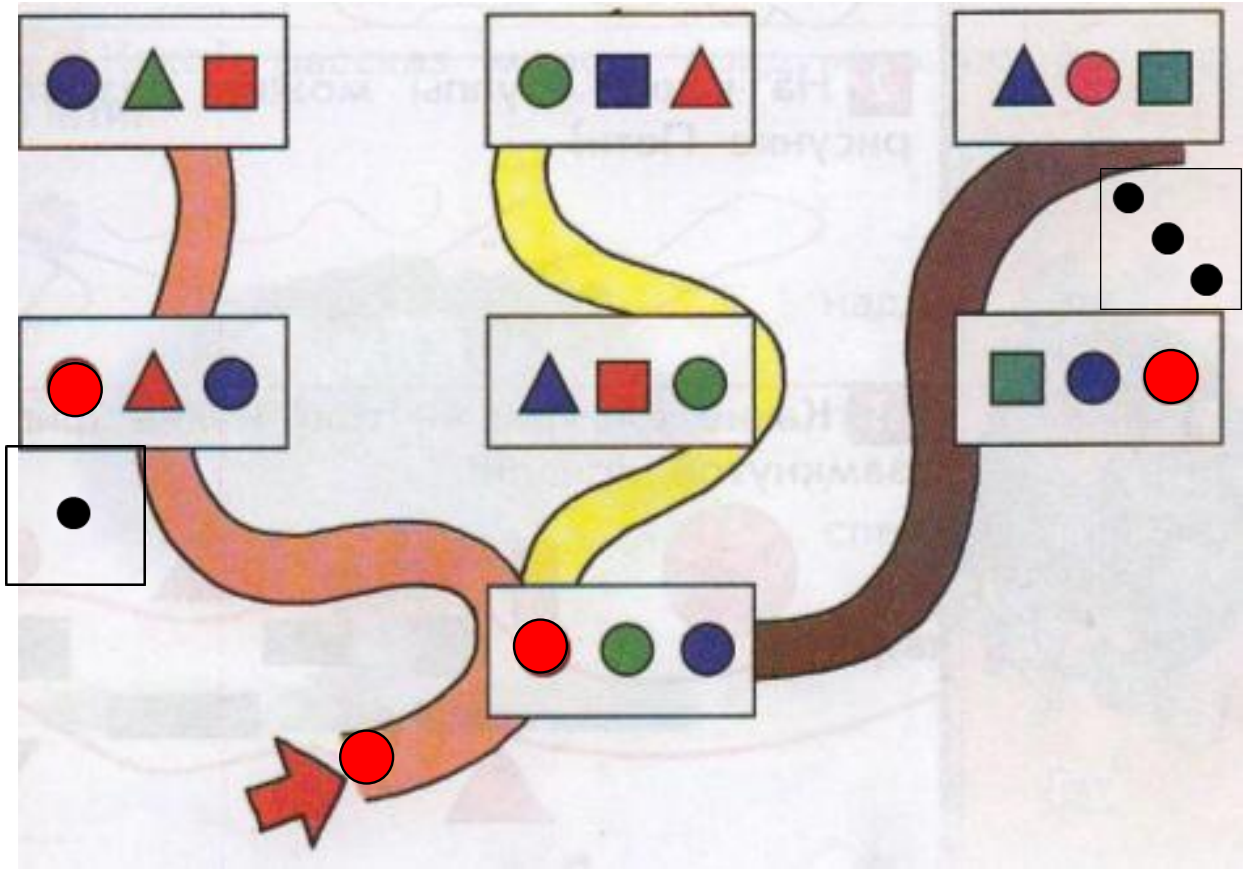

Помоги Кате найти тропинку по которой надо пройти, чтобы набрать наибольшее число красных кругов

# Спасибо!