Математика
1 класс дочисловой период

Бреева Алина Евгеньевна
МОУ начальная школа-дет.сад
п. Красная Горка. Г. Рыбинск.

1.

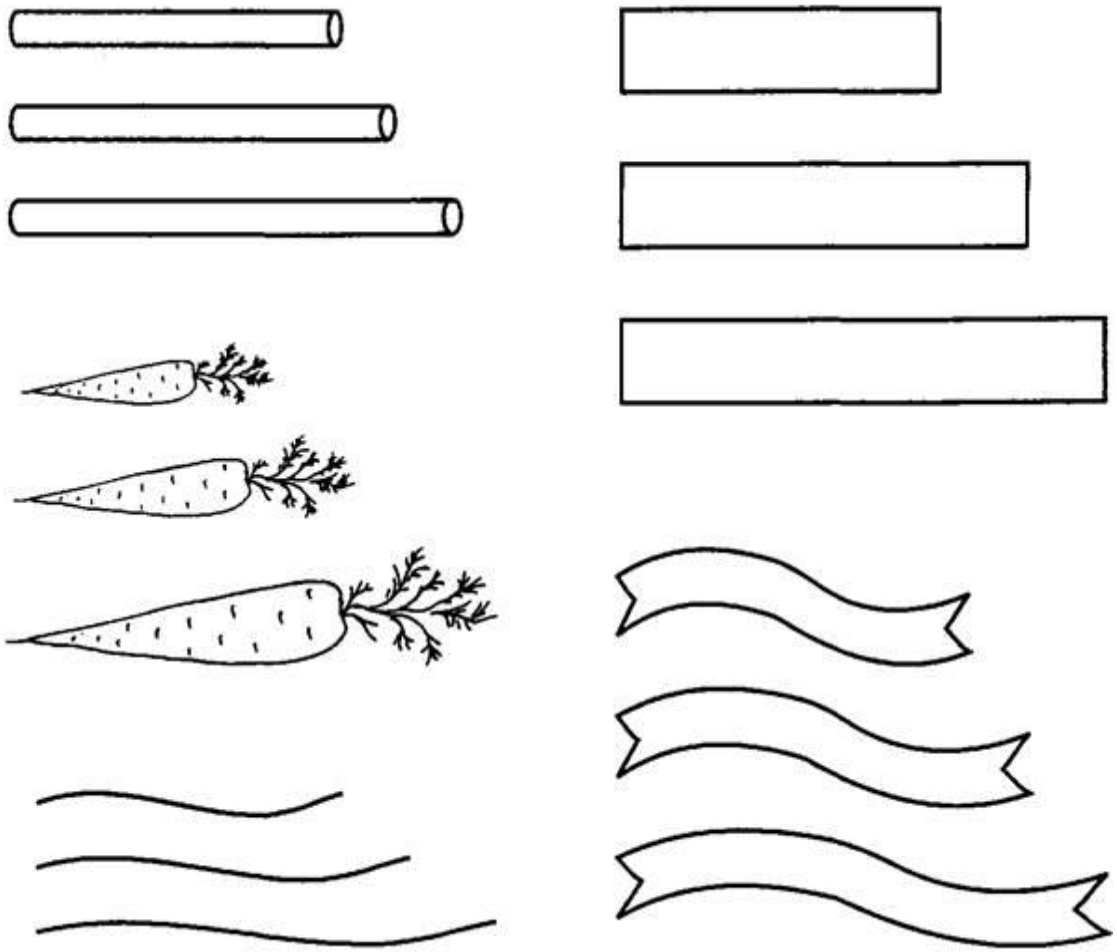

Назовите, что изображено на картинке!
2. Назовите самые длинные предметы .
3. Назовите самые короткие предметы.

Какая самая короткая линия? Почему вы так решили?

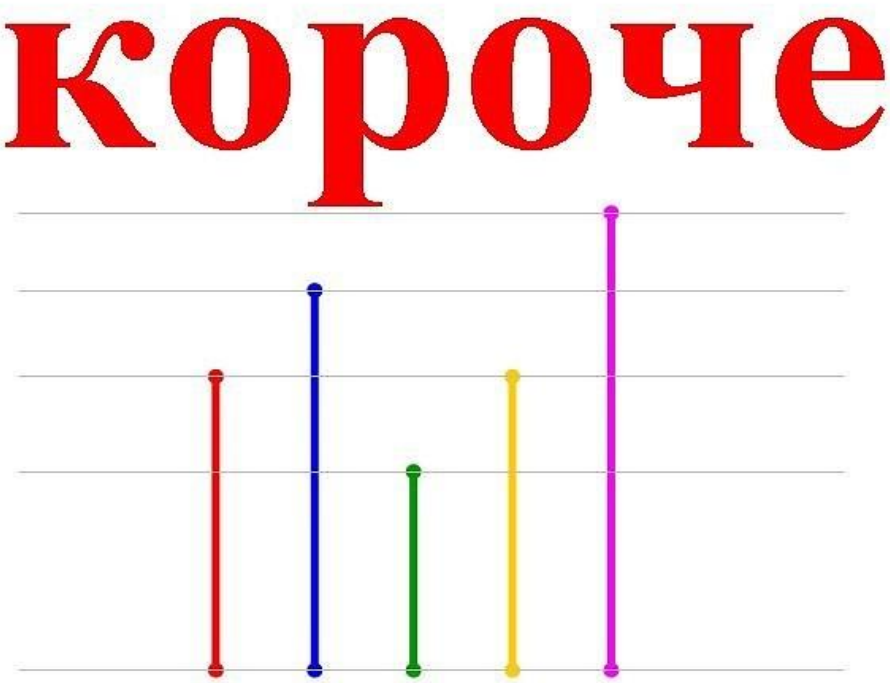

Сравнение по длине

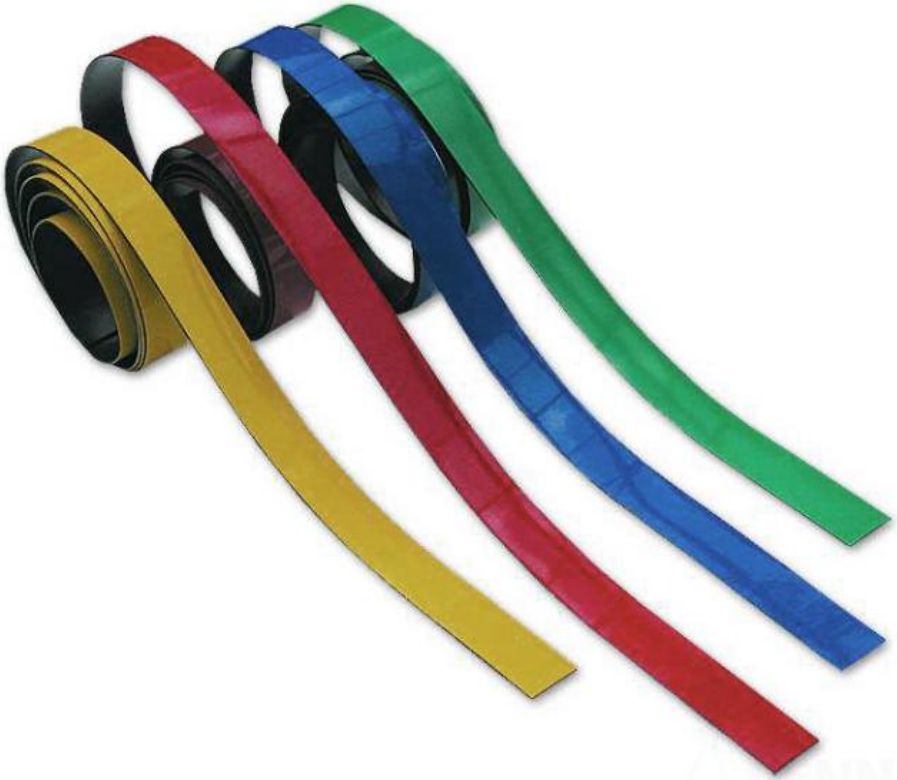

Какая полоска самая длинная?

Сравнение по ширине

1.

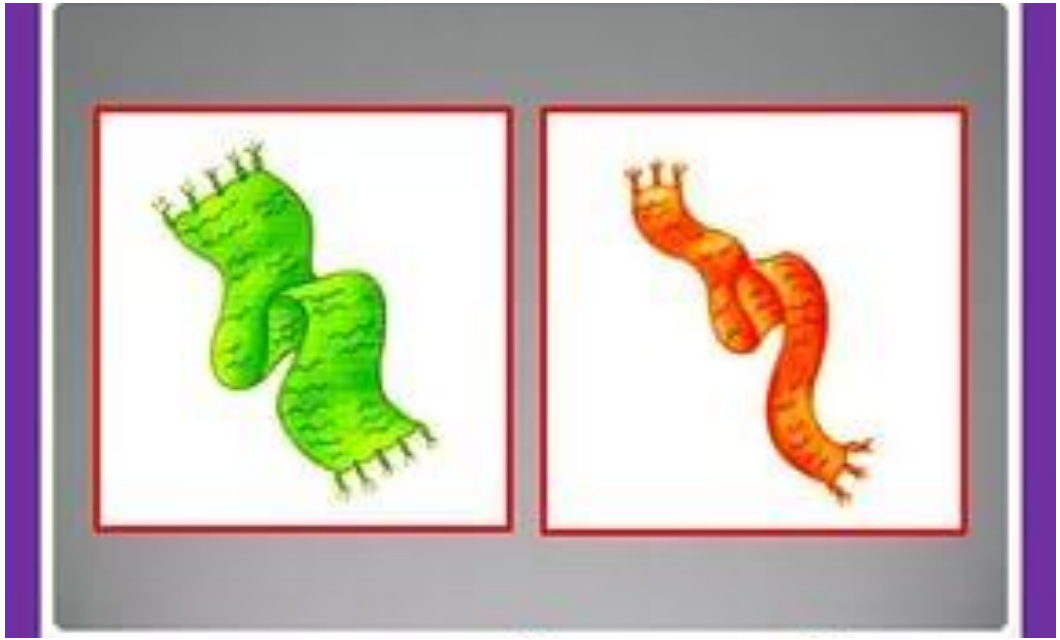

Что изображено на картинке?
2. Какой шарф широкий?
3. Какой узкий?

5. Назовите ленточки:

узкие- широкие

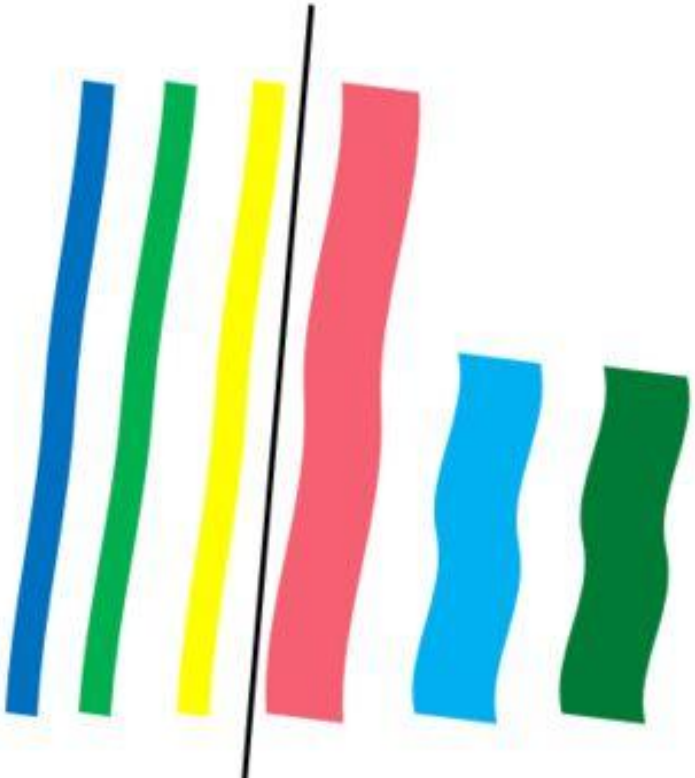

длинные - короткие

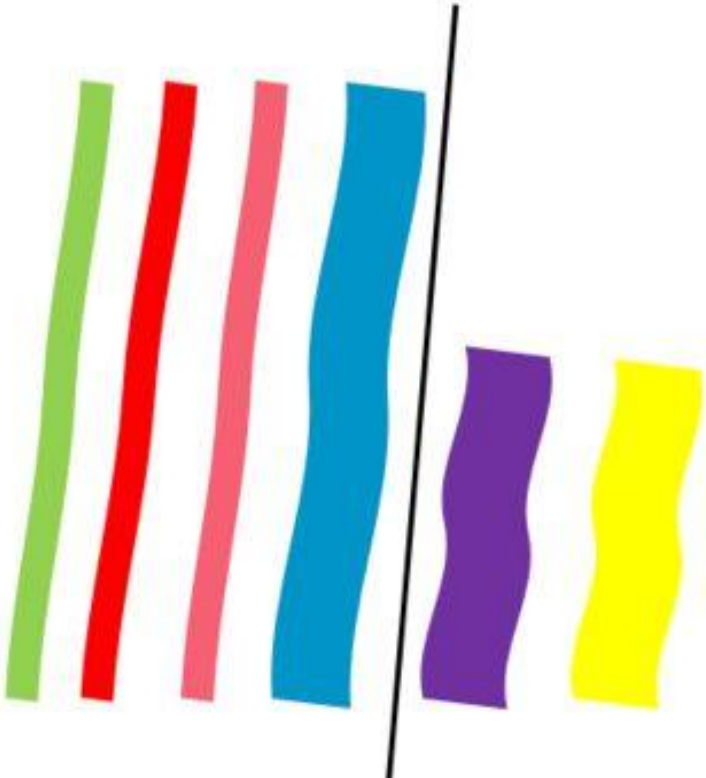

Сравнение по цвету и форме

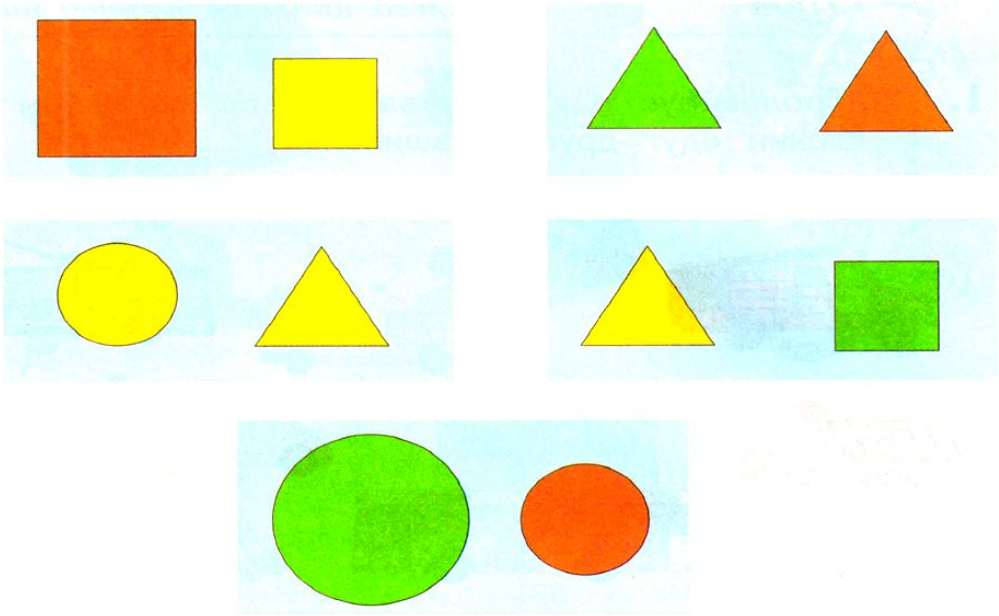

1. Как можно сравнить эти предметы?
2. Какие здесь предметы?

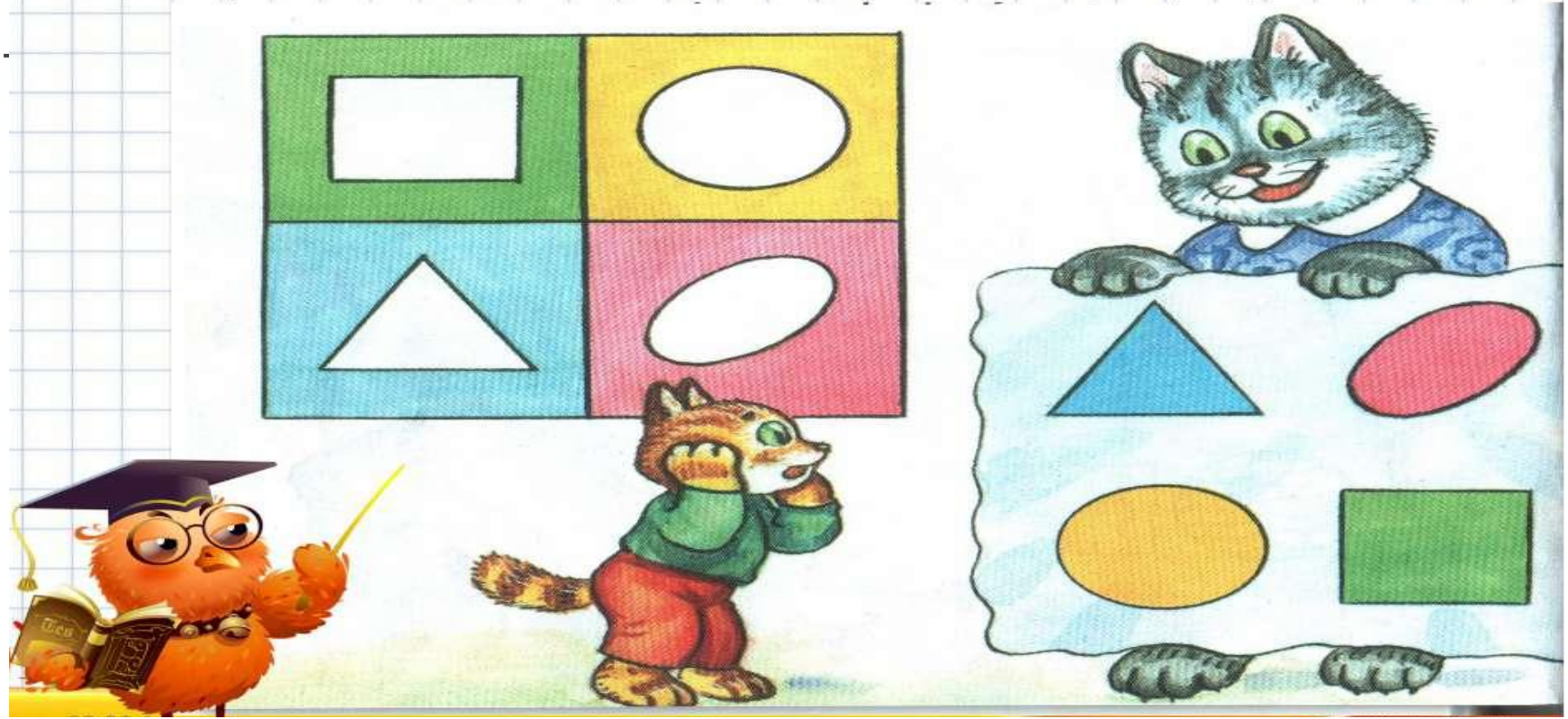

Подбери заплатку к каждой дырке.
Обрати внимание на цвет и форму.

Сравнение по материалу

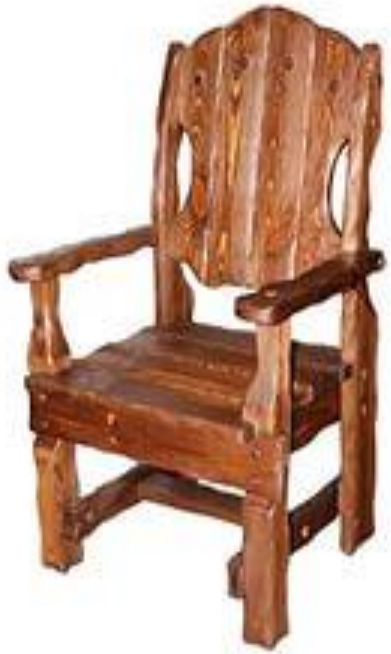

Из какого материалов сделаны эти вещи?

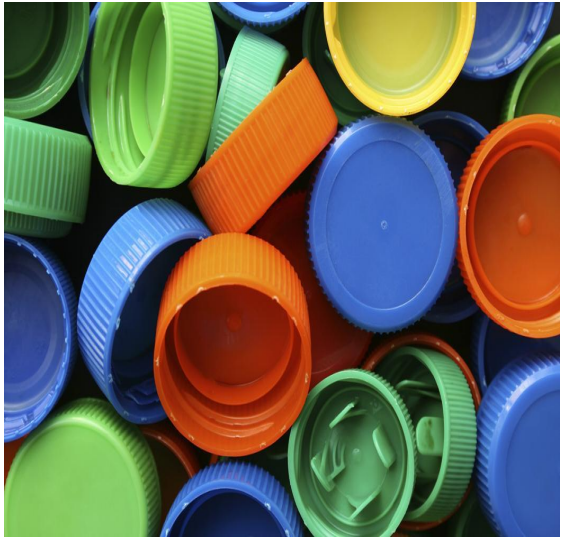

Из чего изготавливают посуду?

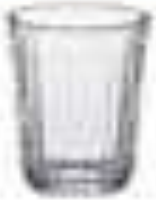

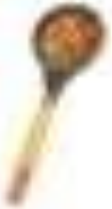

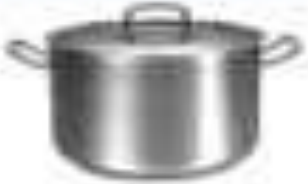

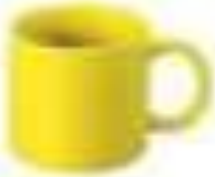

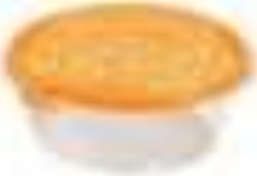

Сравнение по площадям

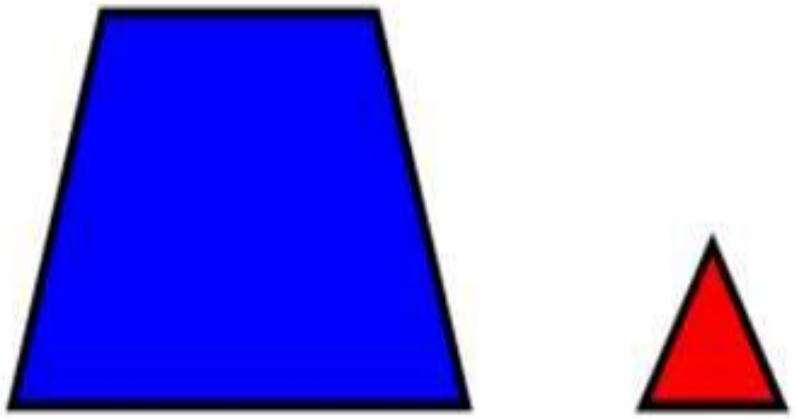

У какой фигуры площадь больше?

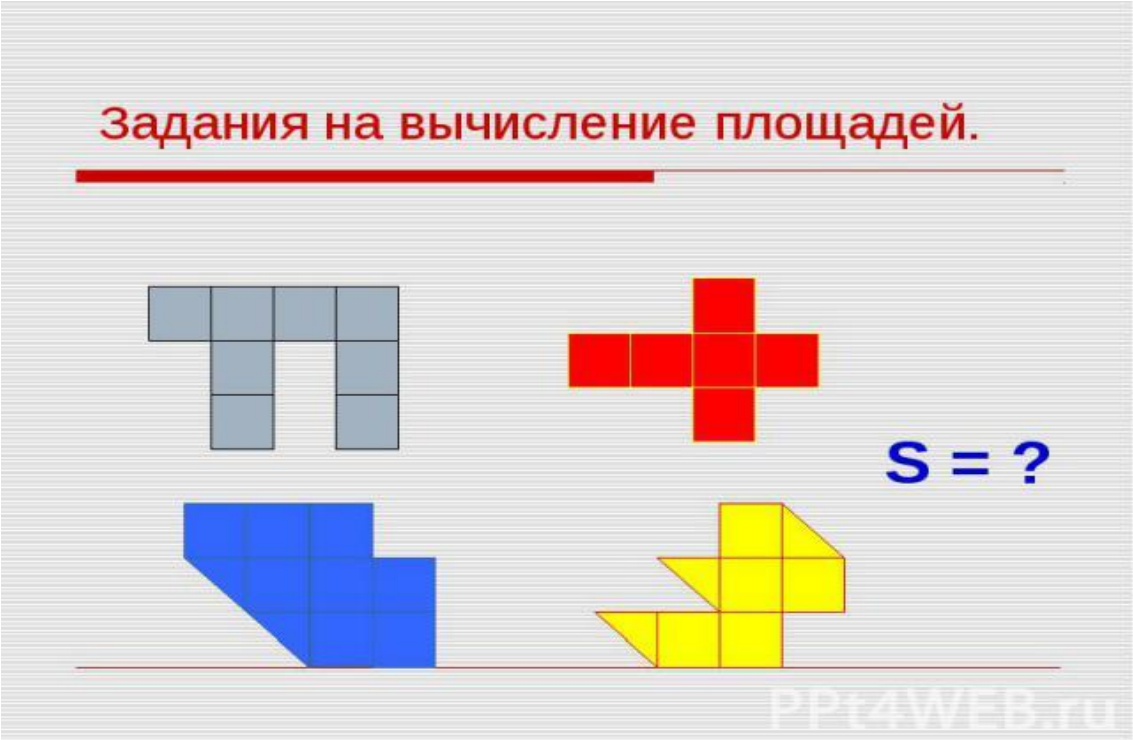

Вычислите площадь фигур и скажите чья площадь меньше?

Сравнение по объёму

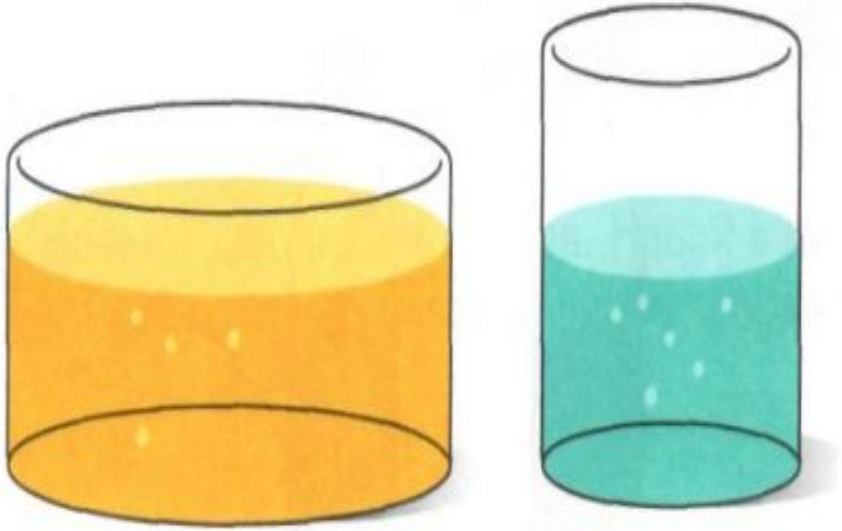

1. Одинакового ли налито воды в эти ёмкости?
2. Как вы пришли к этому решению?

В какой из колб воды налито больше?

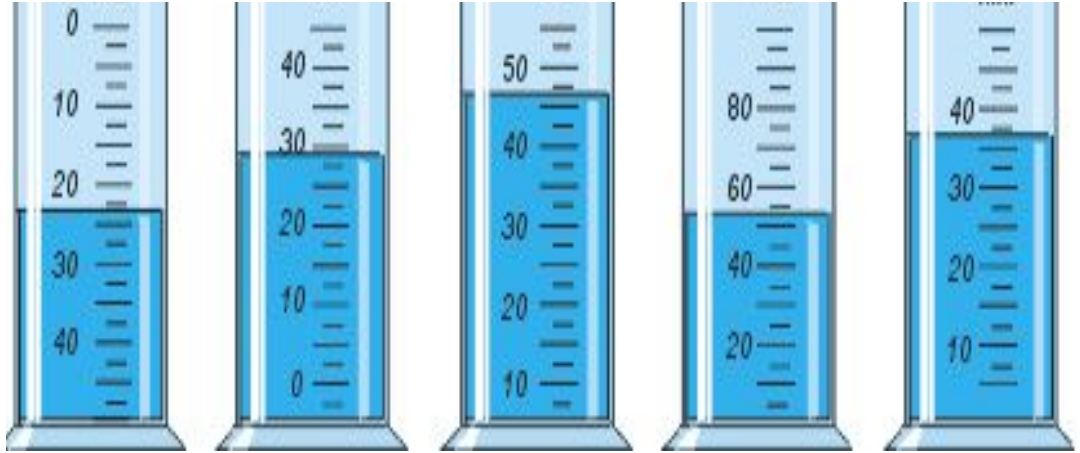

Сравнение по массе

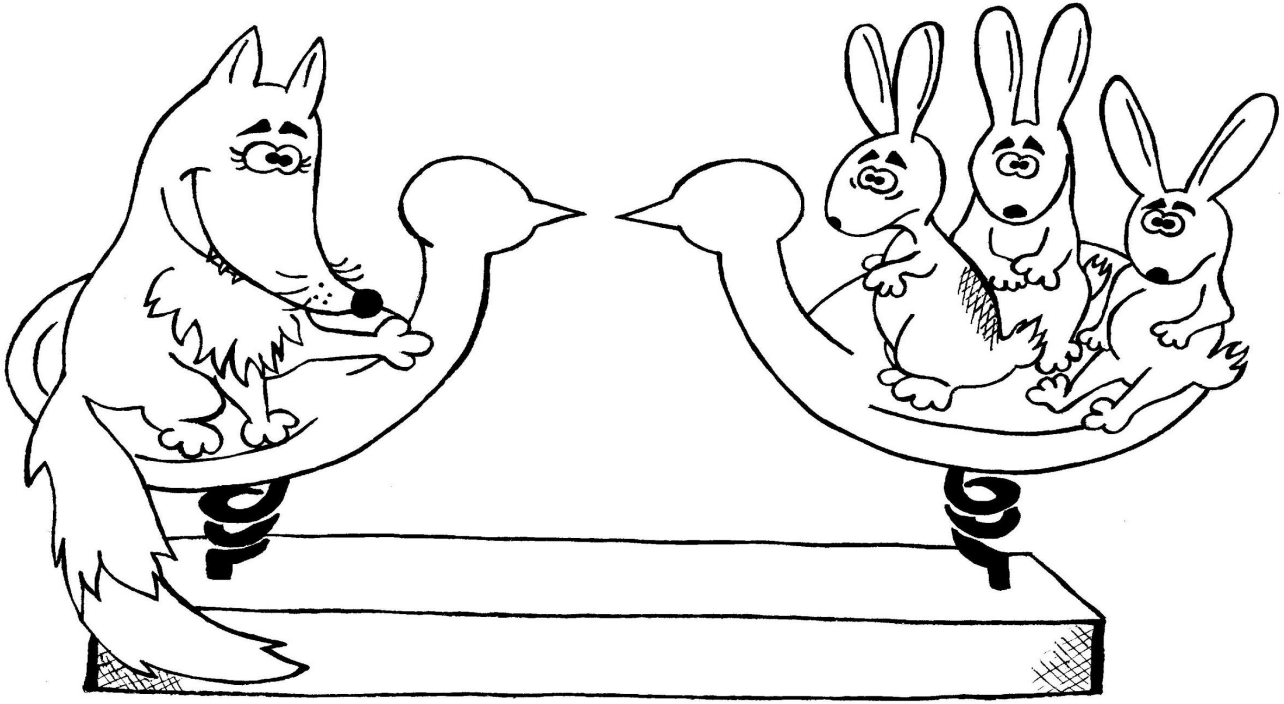

— — —

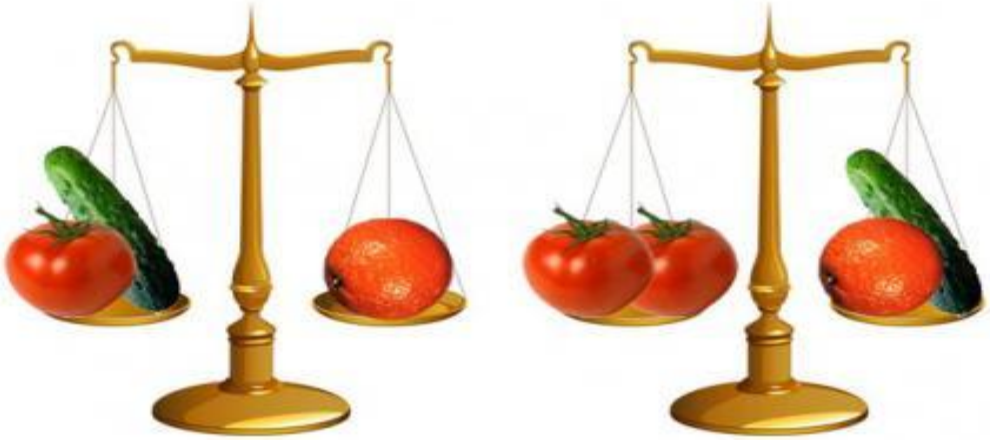

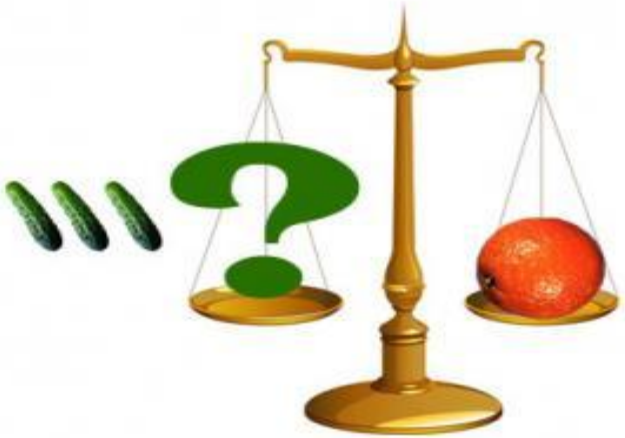

Кто легче?

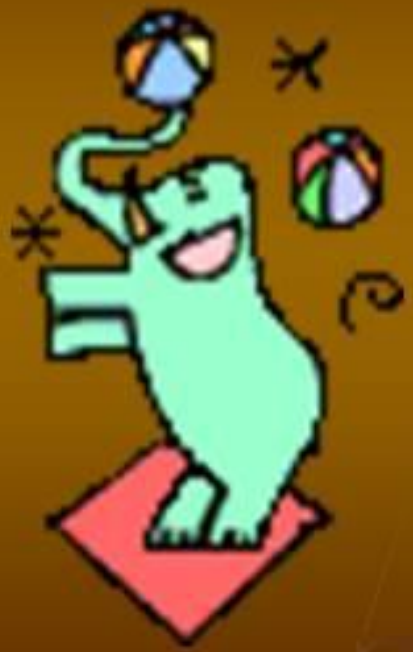

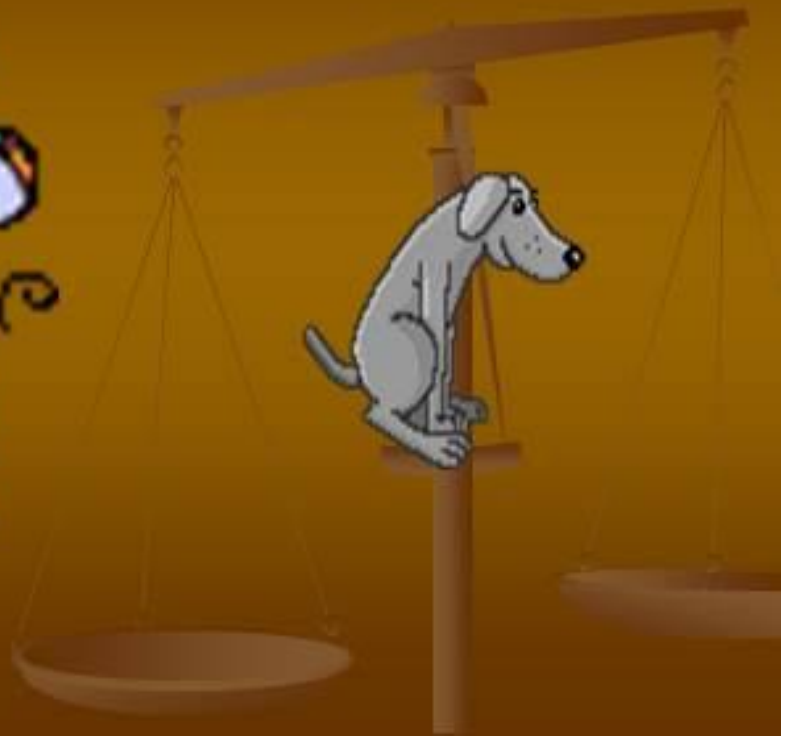

Сравнение по группам предметов

– – –

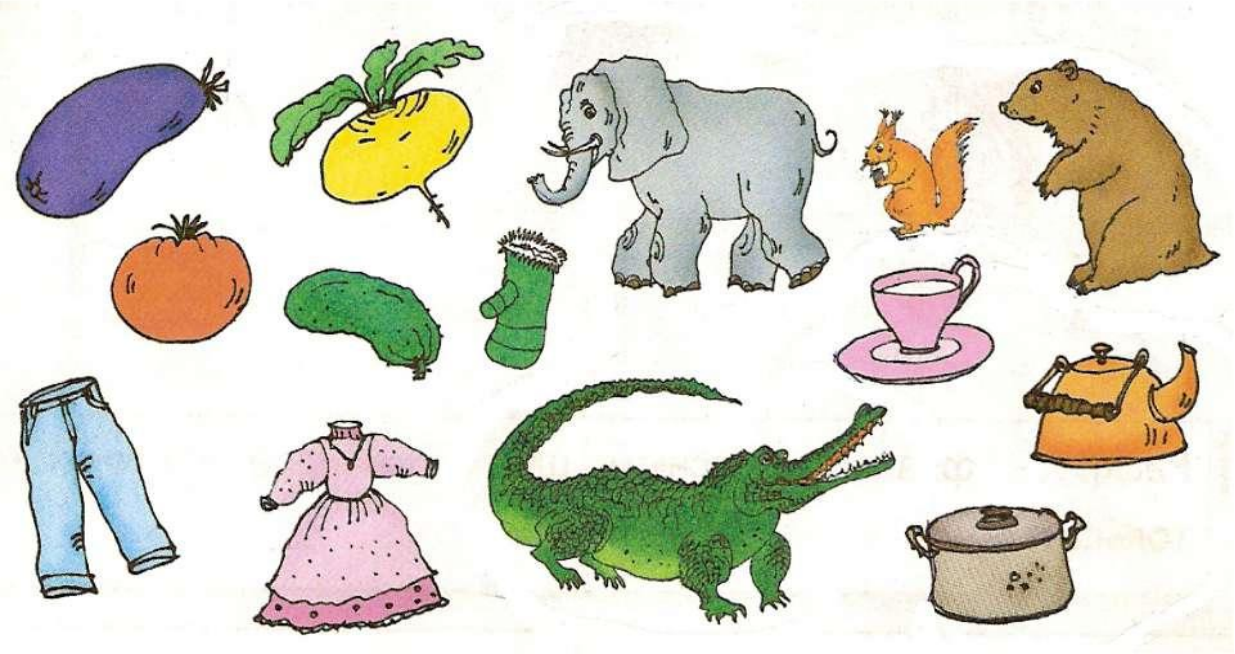

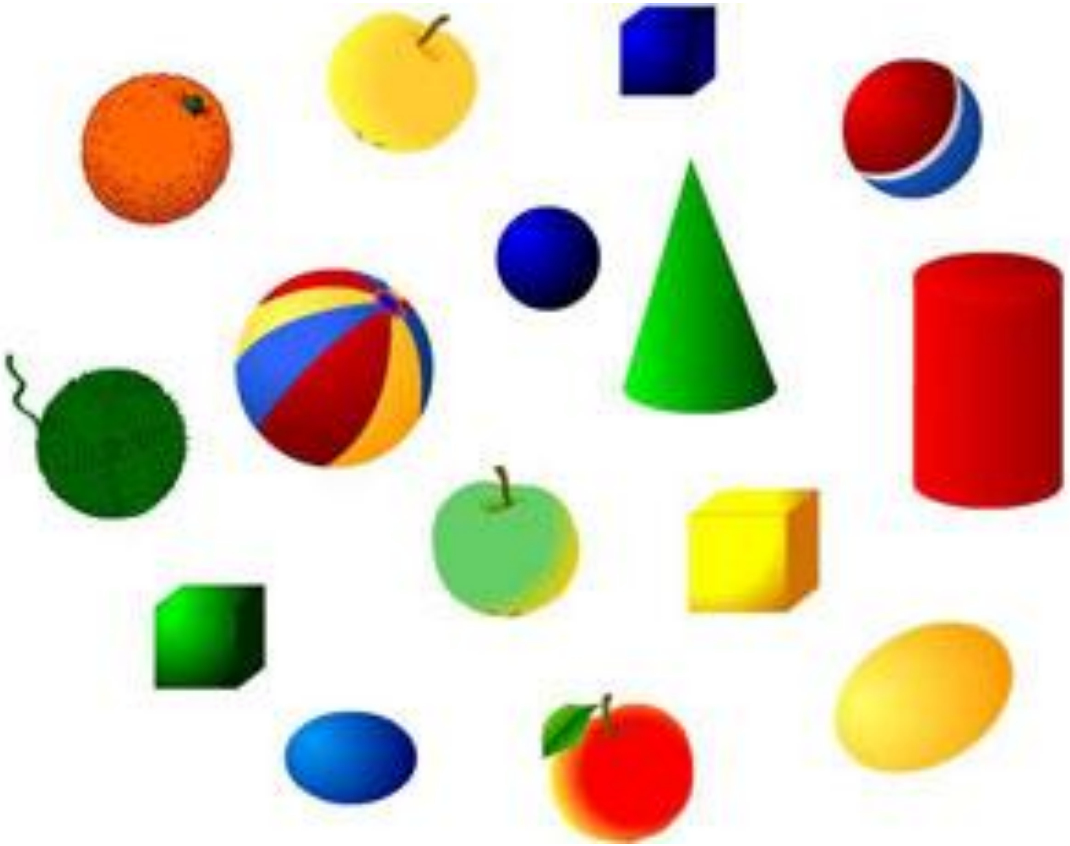

Сгруппируй (обведи овалами разных цветов) предметы, имеющие общий признак. Сколько групп у тебя получилось?

1. Положите на стол столько карандашей, сколько здесь нарисовано яблок.
2. Нарисуйте столько цветов, сколько здесь нарисовано квадратов.

Сравнение углов

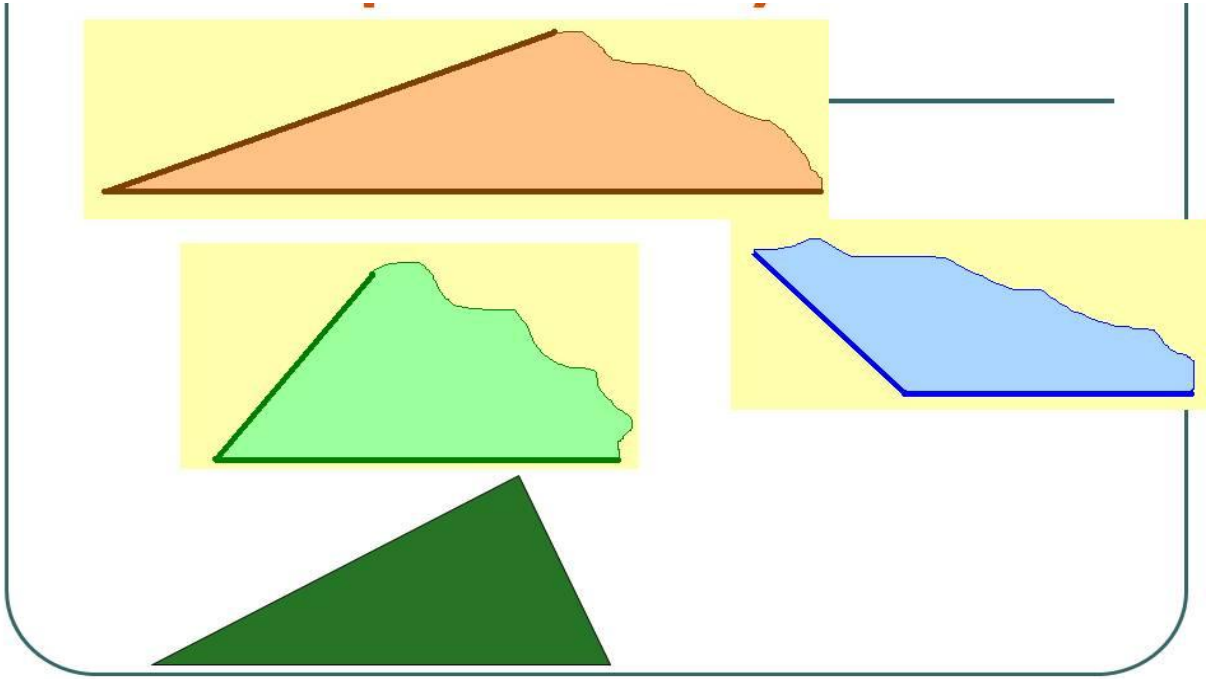

1) ОПРЕДЕЛИТЕ РАВНЫЕ УГЛЫ;
2)

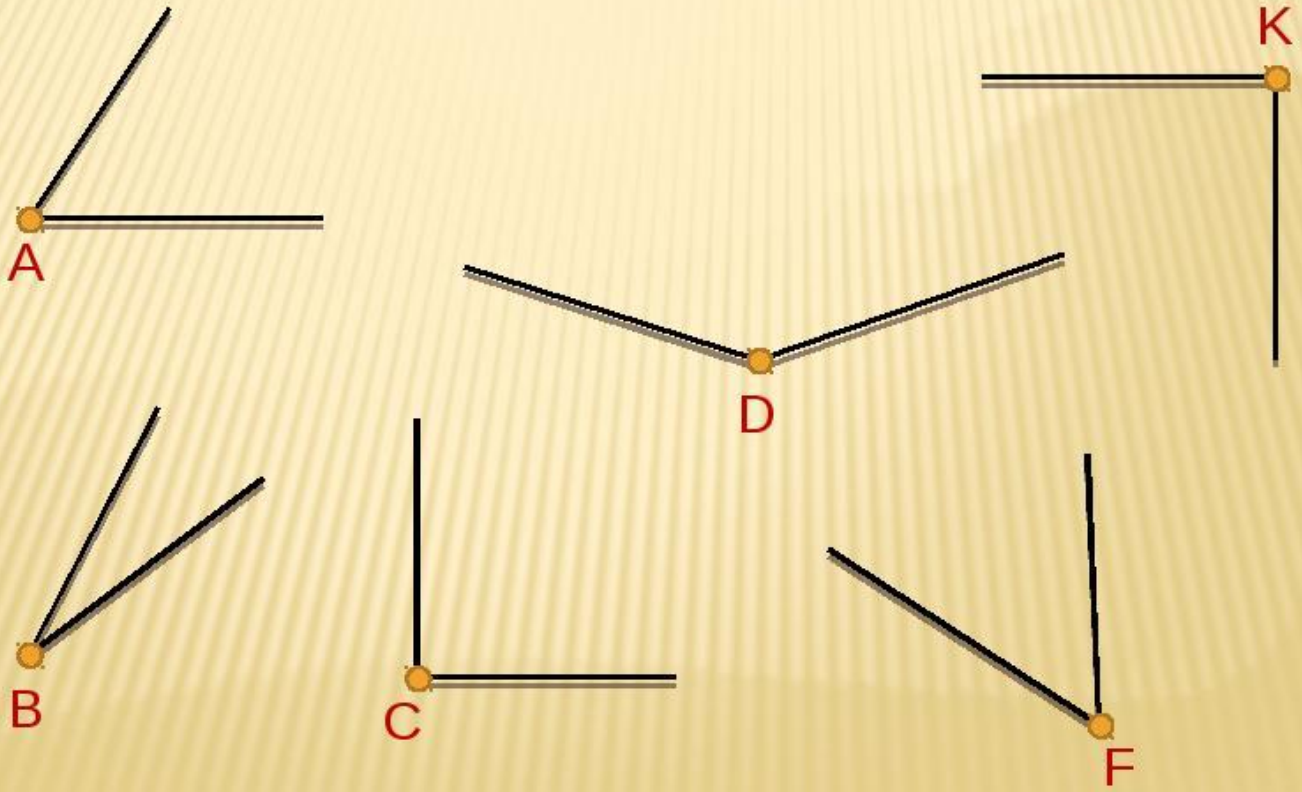

НАЗОВИТЕ БОЛЬШИЙ И МЕНЬШИЙ УГОЛ;

МОЛОДЦЫ!