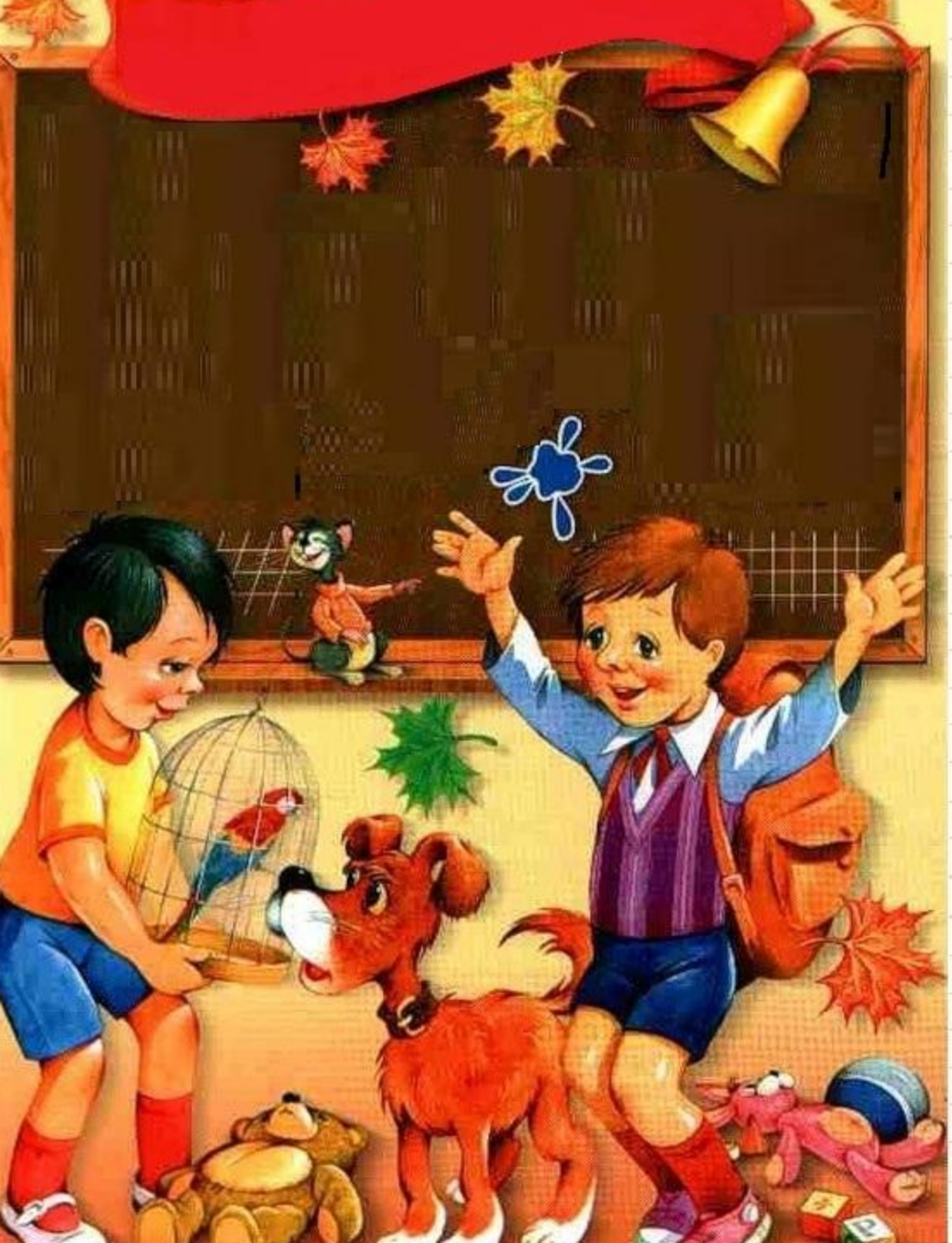

Математика

1 А класс
МОУ-СОШ № **13**
Учитель – Кузнецова Оксана Фёдоровна

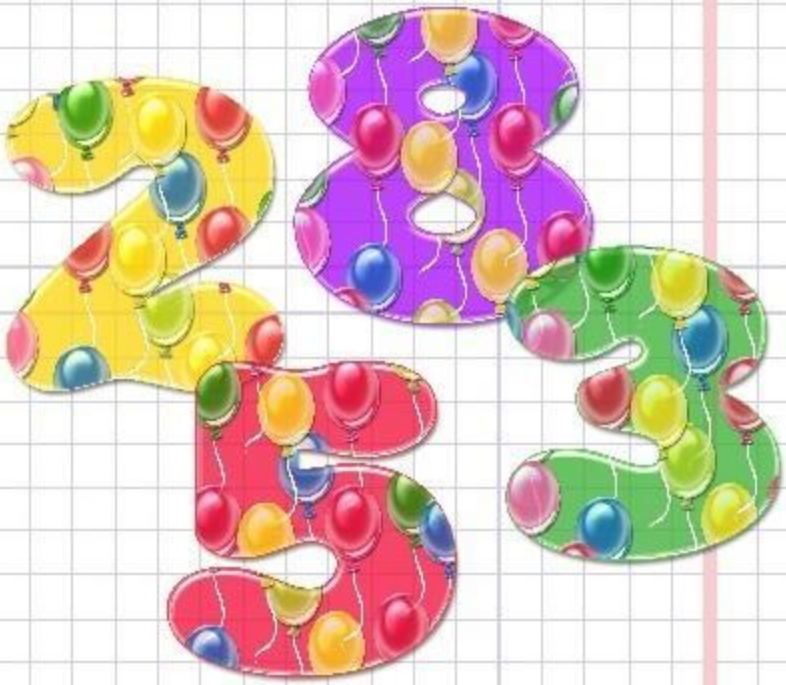

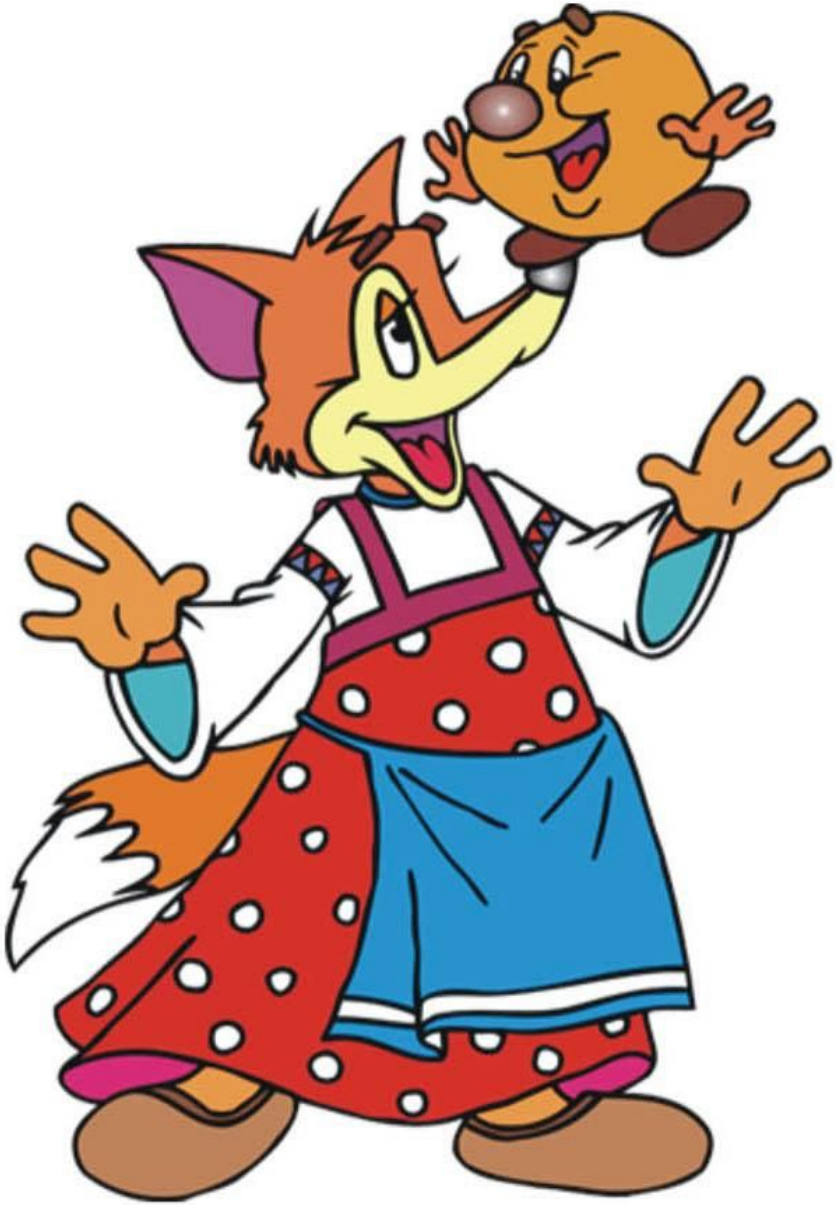

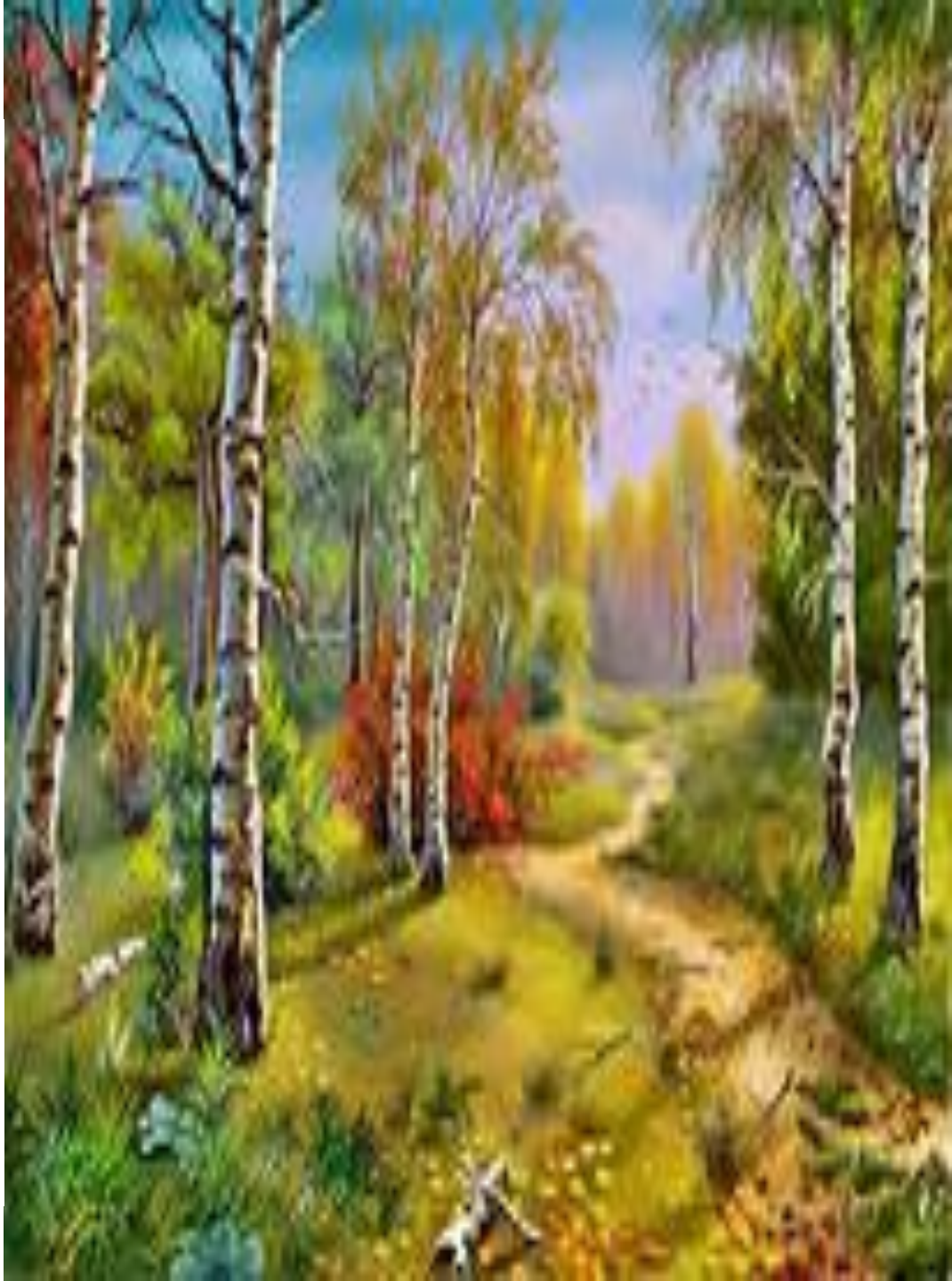

Какая геометрическая фигура лишняя и почему?

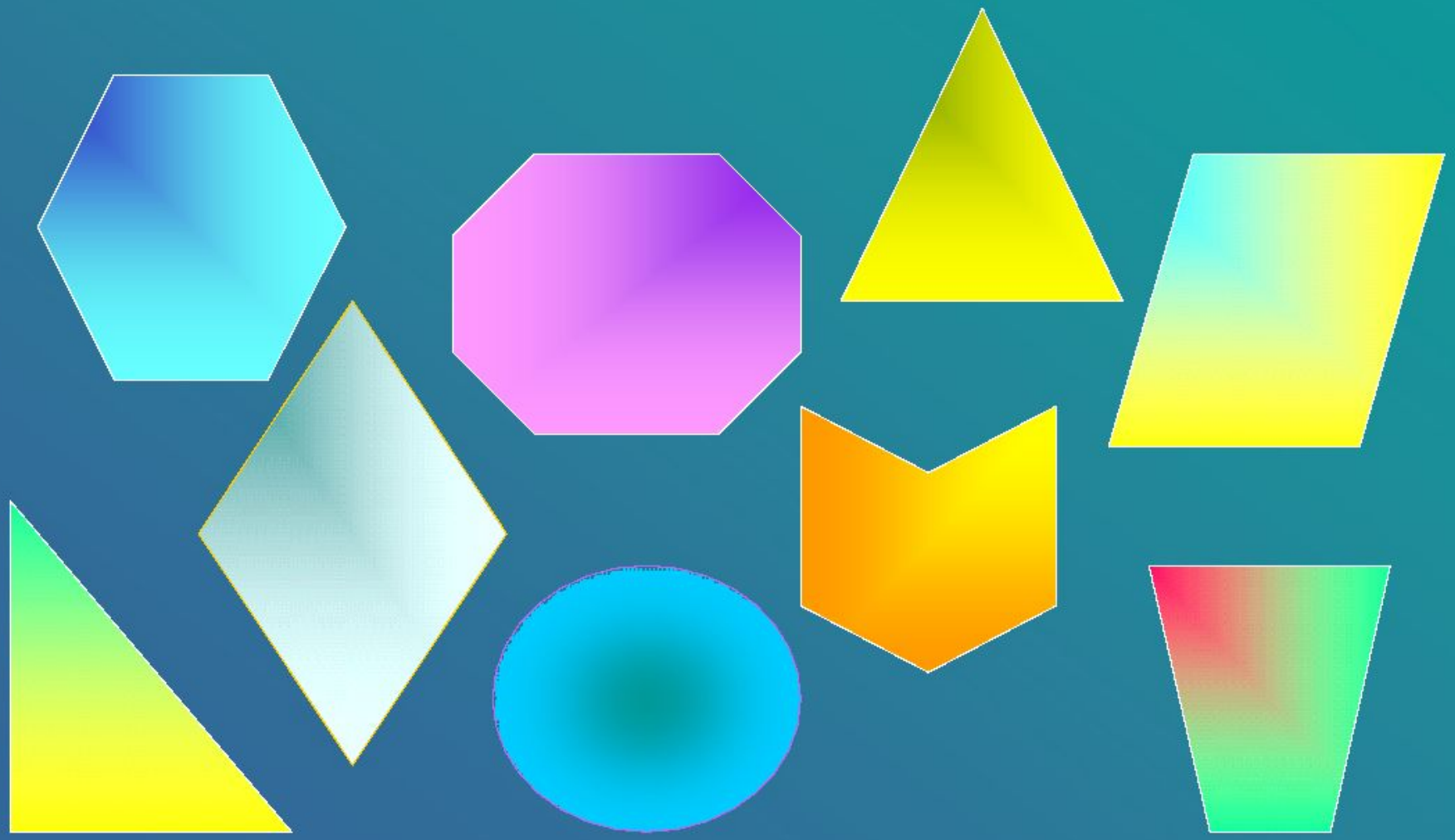

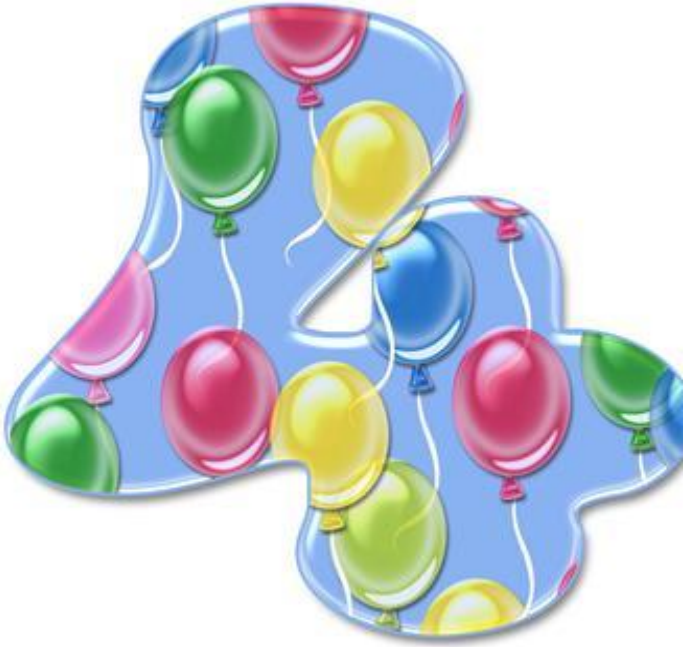

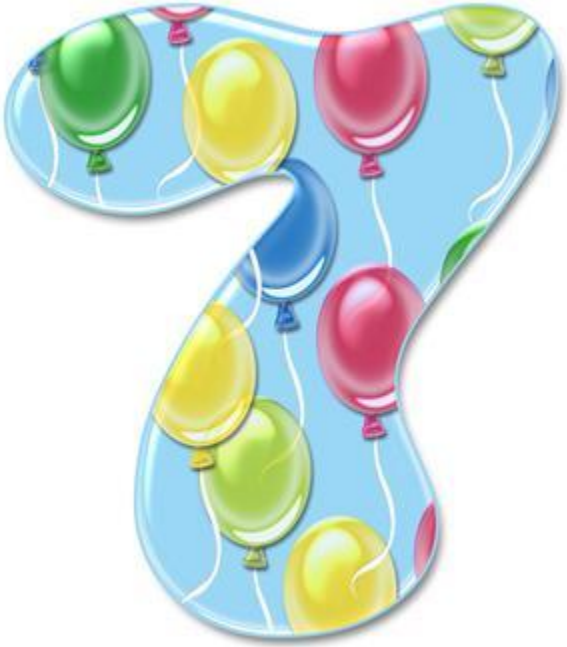

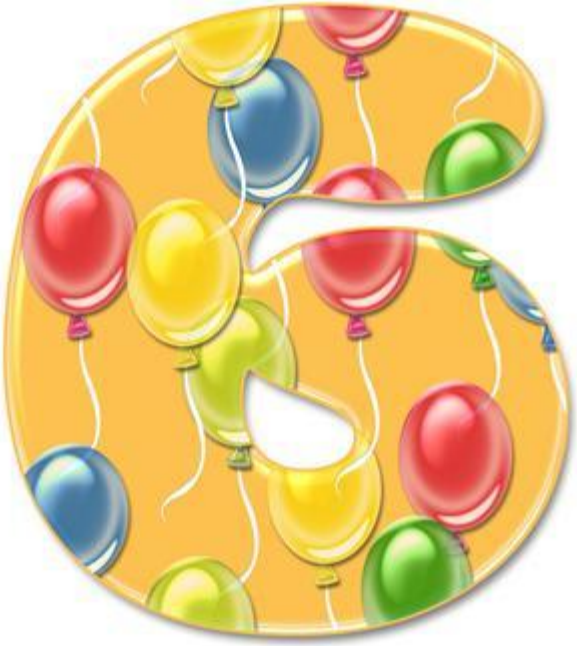

3 + 1

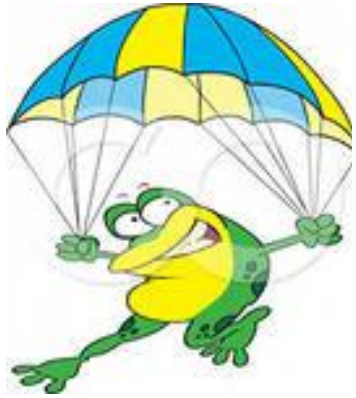

2 - 1

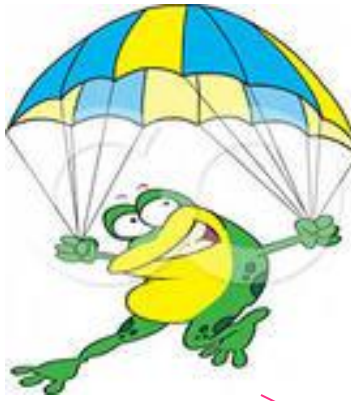

2 + 1

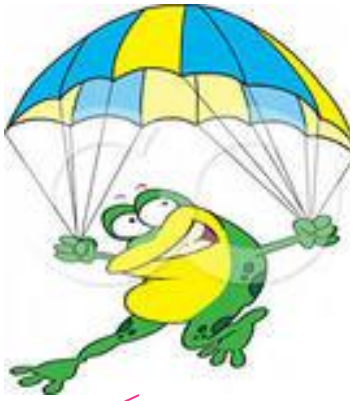

3 - 1

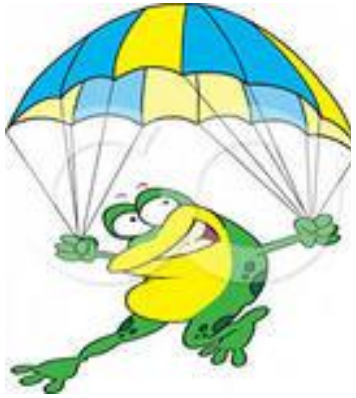

2

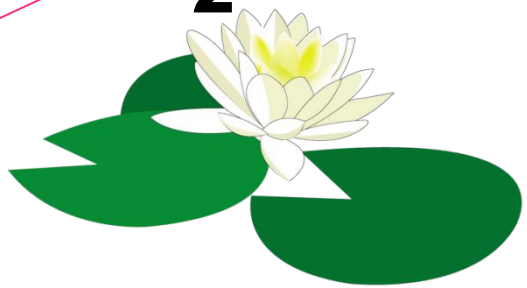

1

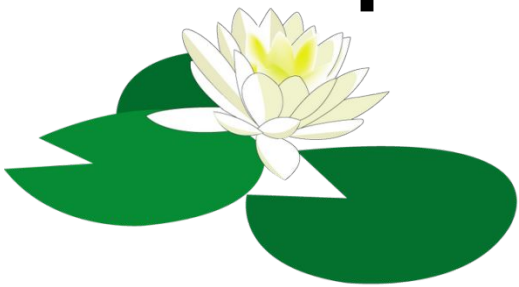

4

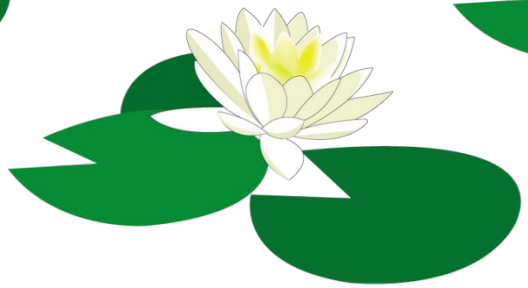

3

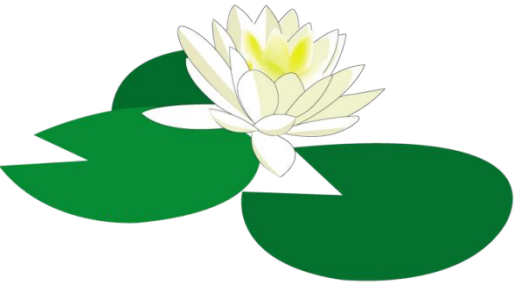

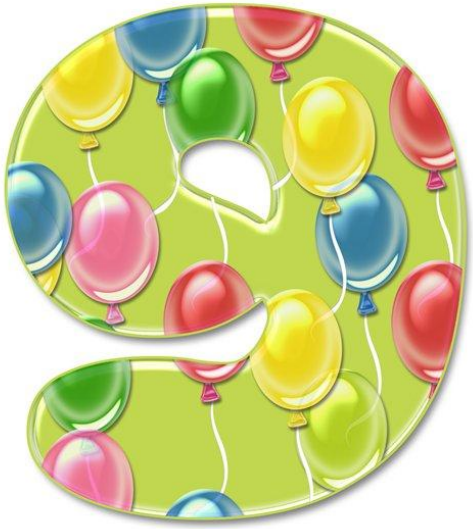

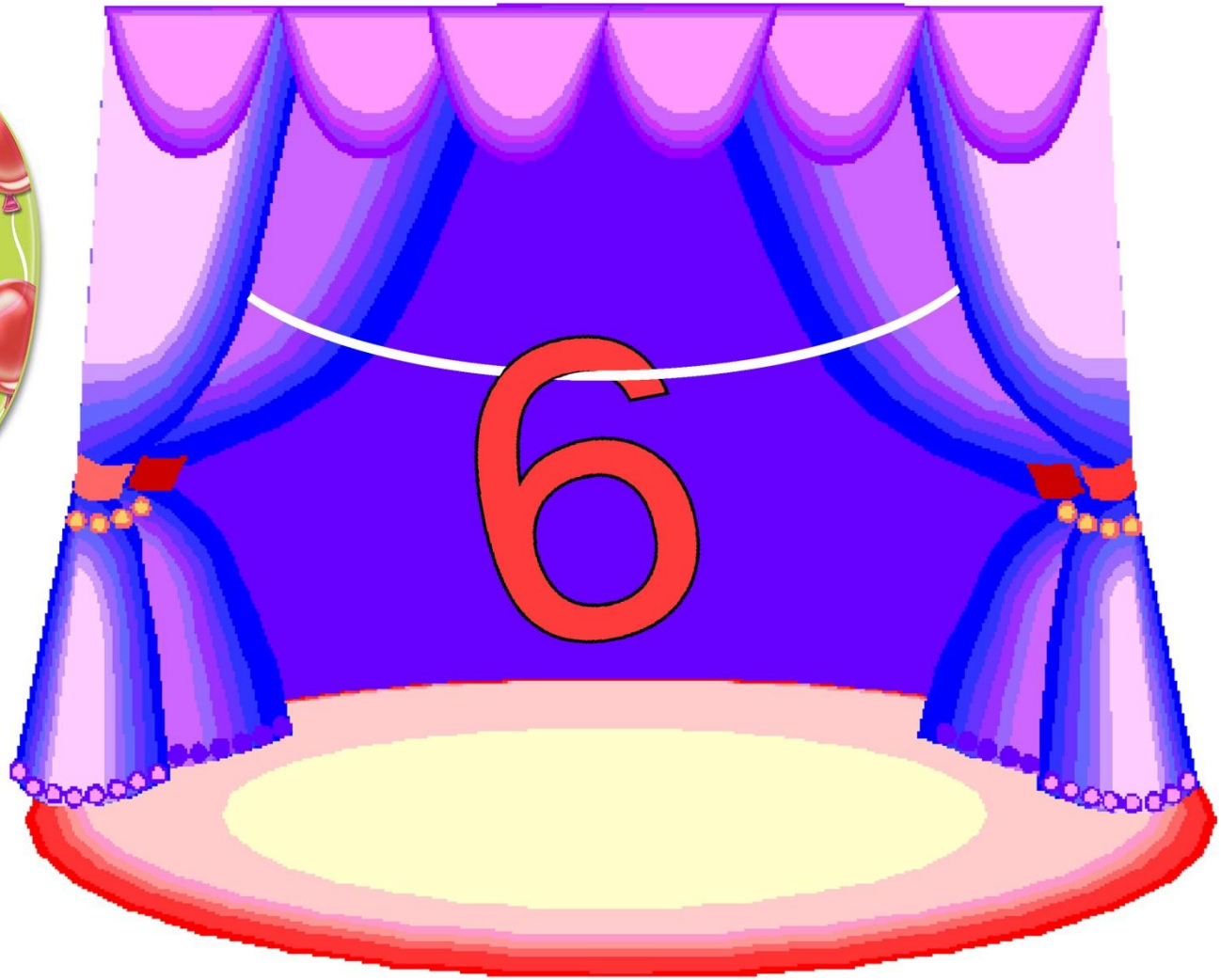

Если на голову стану,
Цифрой **6**, тогда я стану!

АЛГОРИТМ

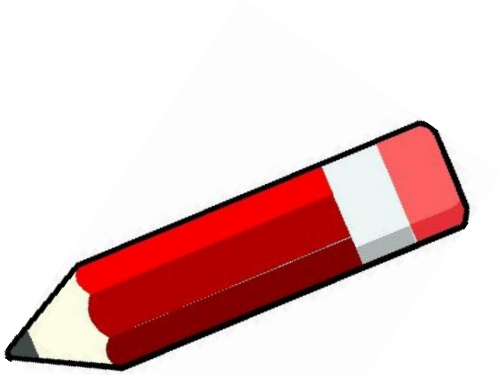

Научимся писать цифру **9**

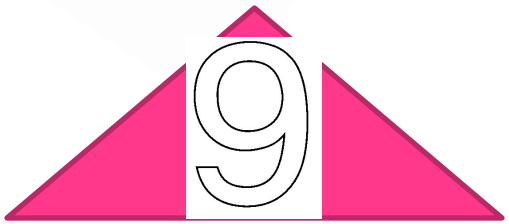

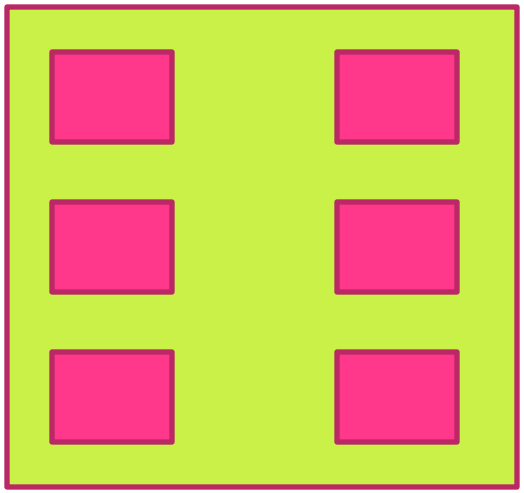

Познакомимся с составом числа **9**

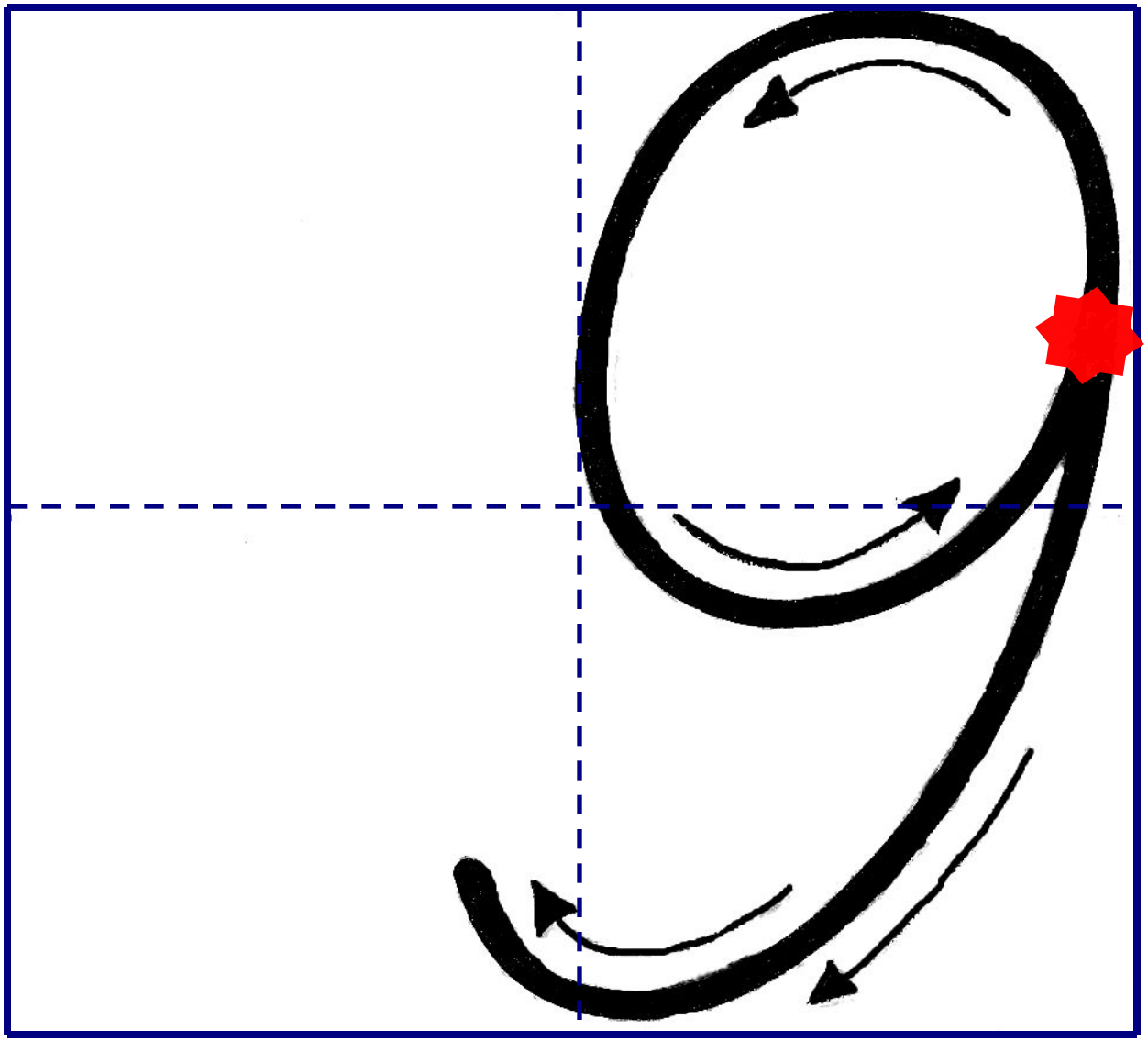

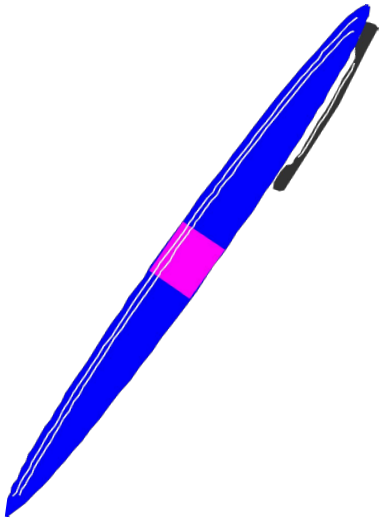

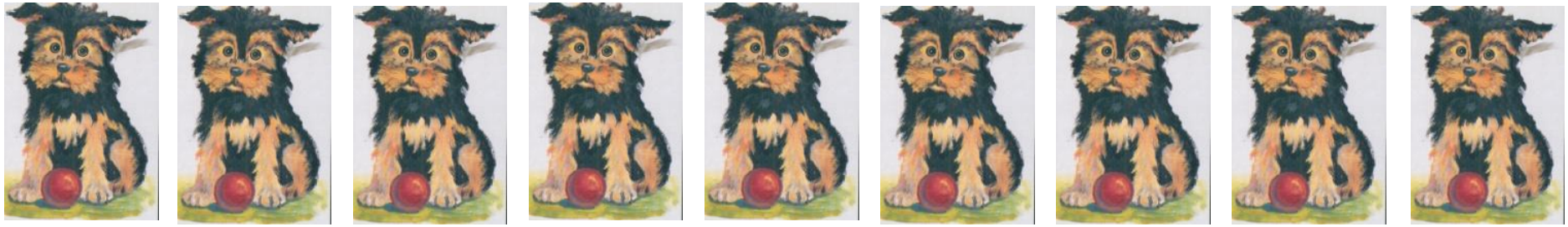

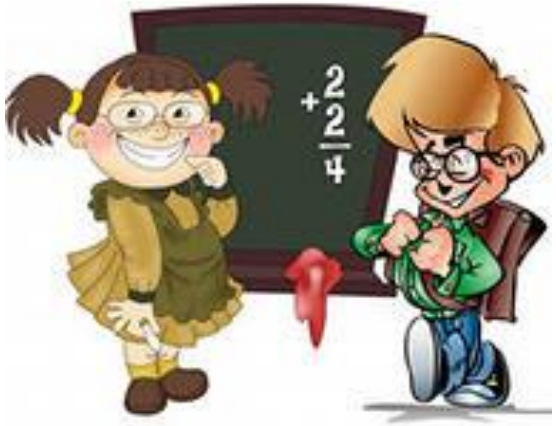
2
+2
4

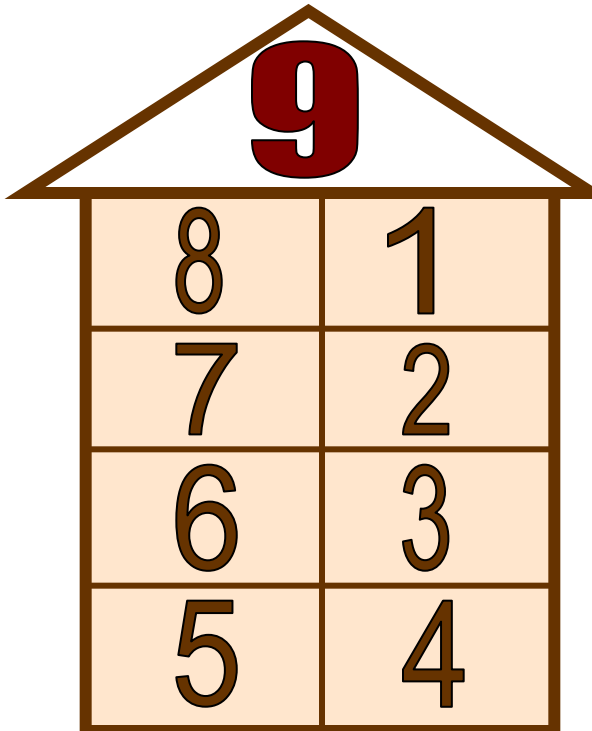
9
8 1
7 2
6 3
5 4

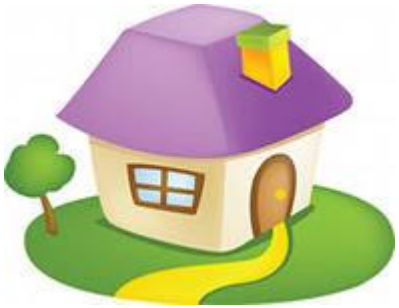

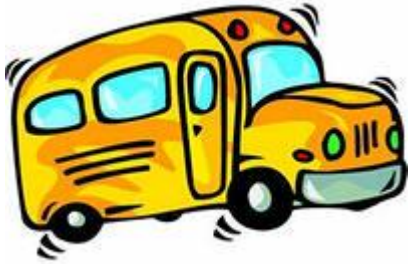

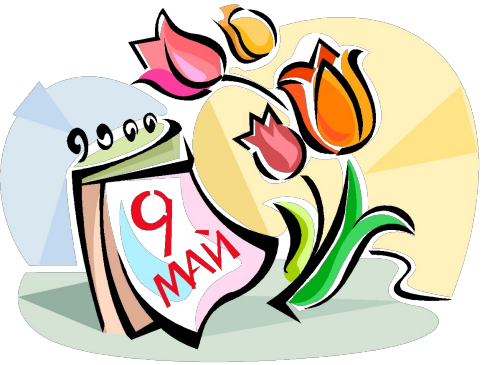

9

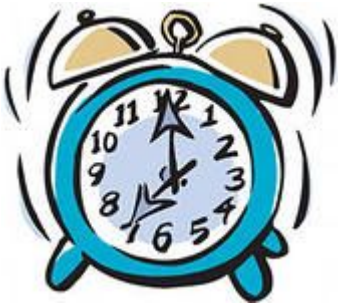

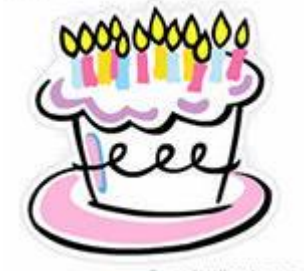

СЕНТЯБРЬ

Работа по учебнику стр. 58

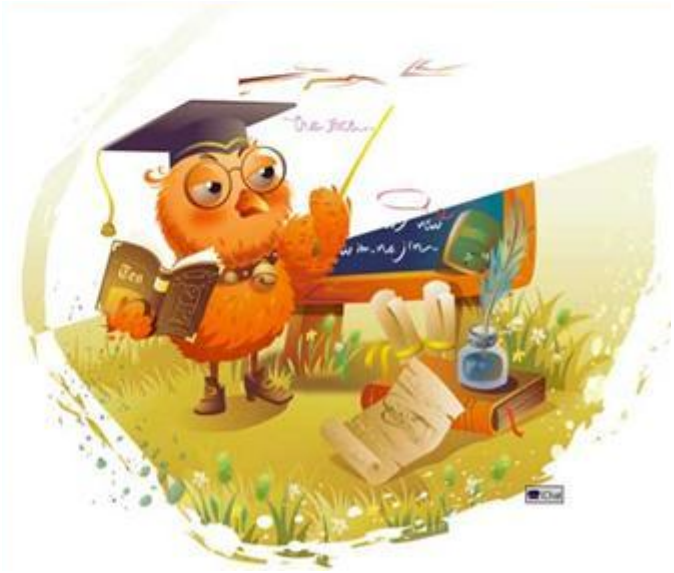

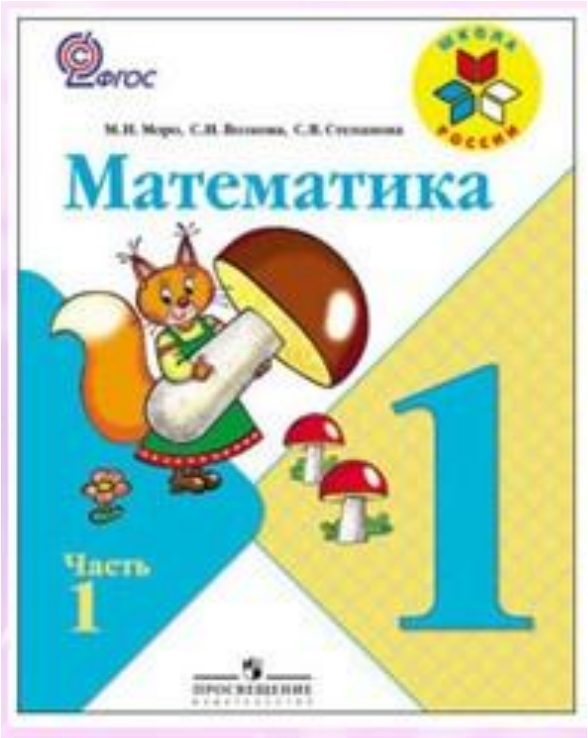

СПАСИБО ЗА УРОК!

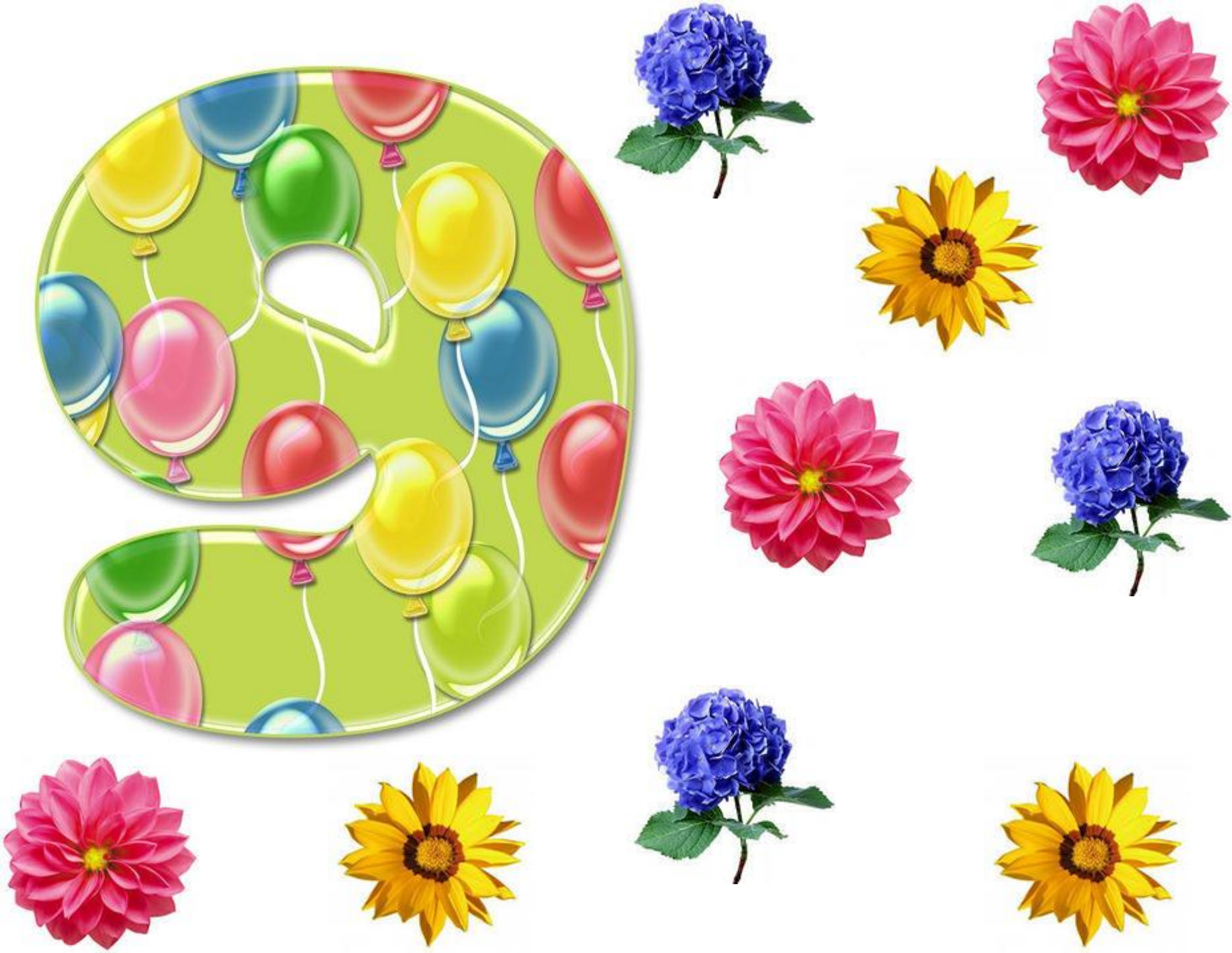

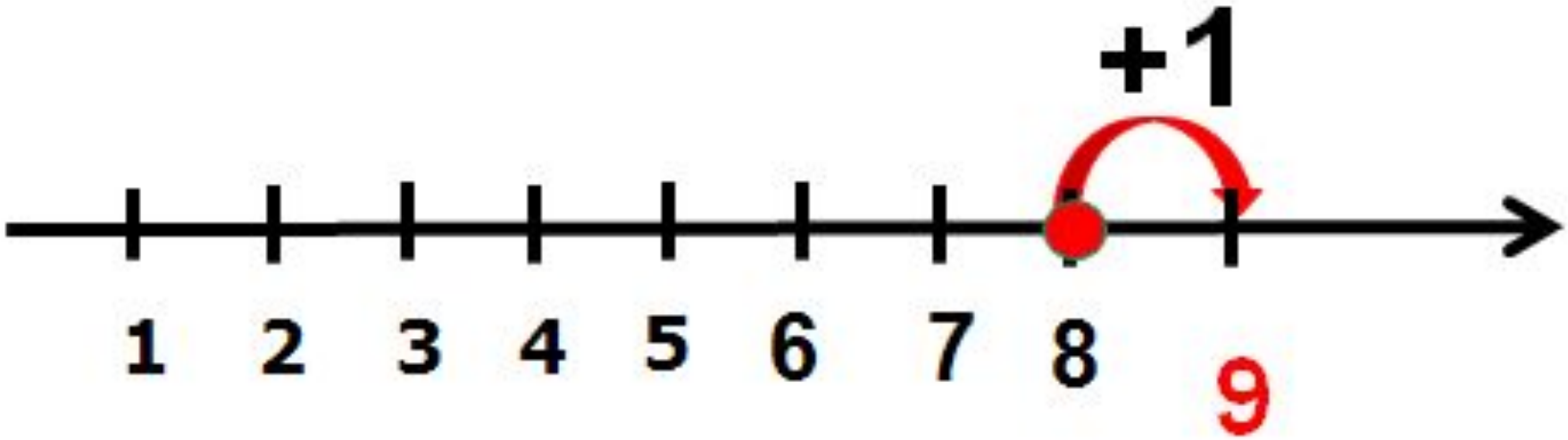

$$8 + 1 = 9$$

?

РАБОТА ПО УЧЕБНИКУ

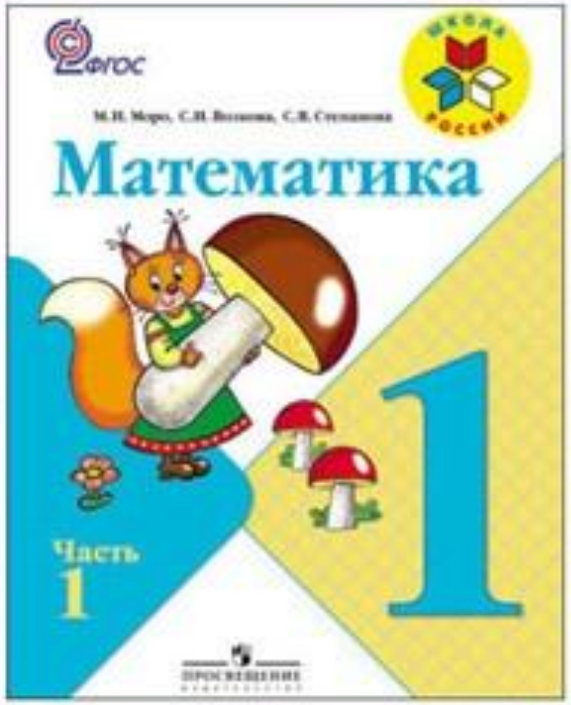

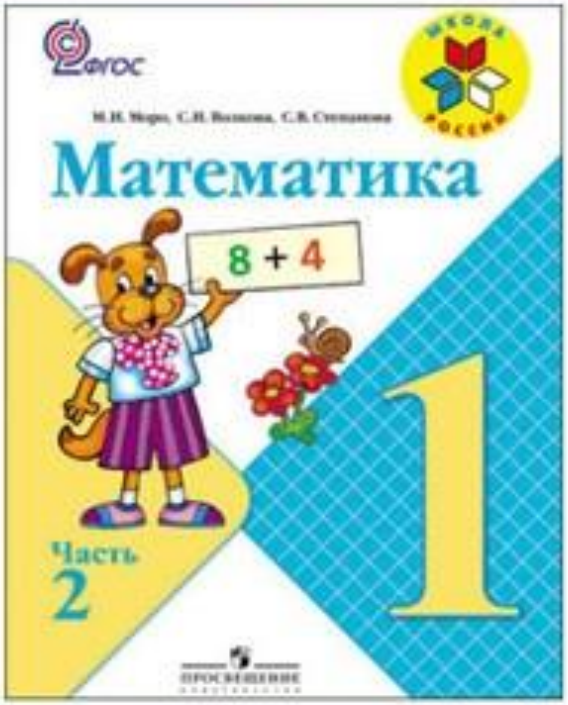

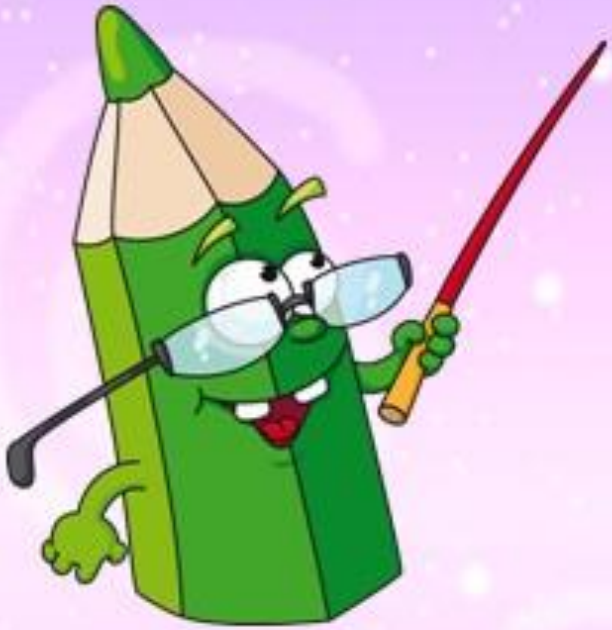

ДЕВЯТЬ

9

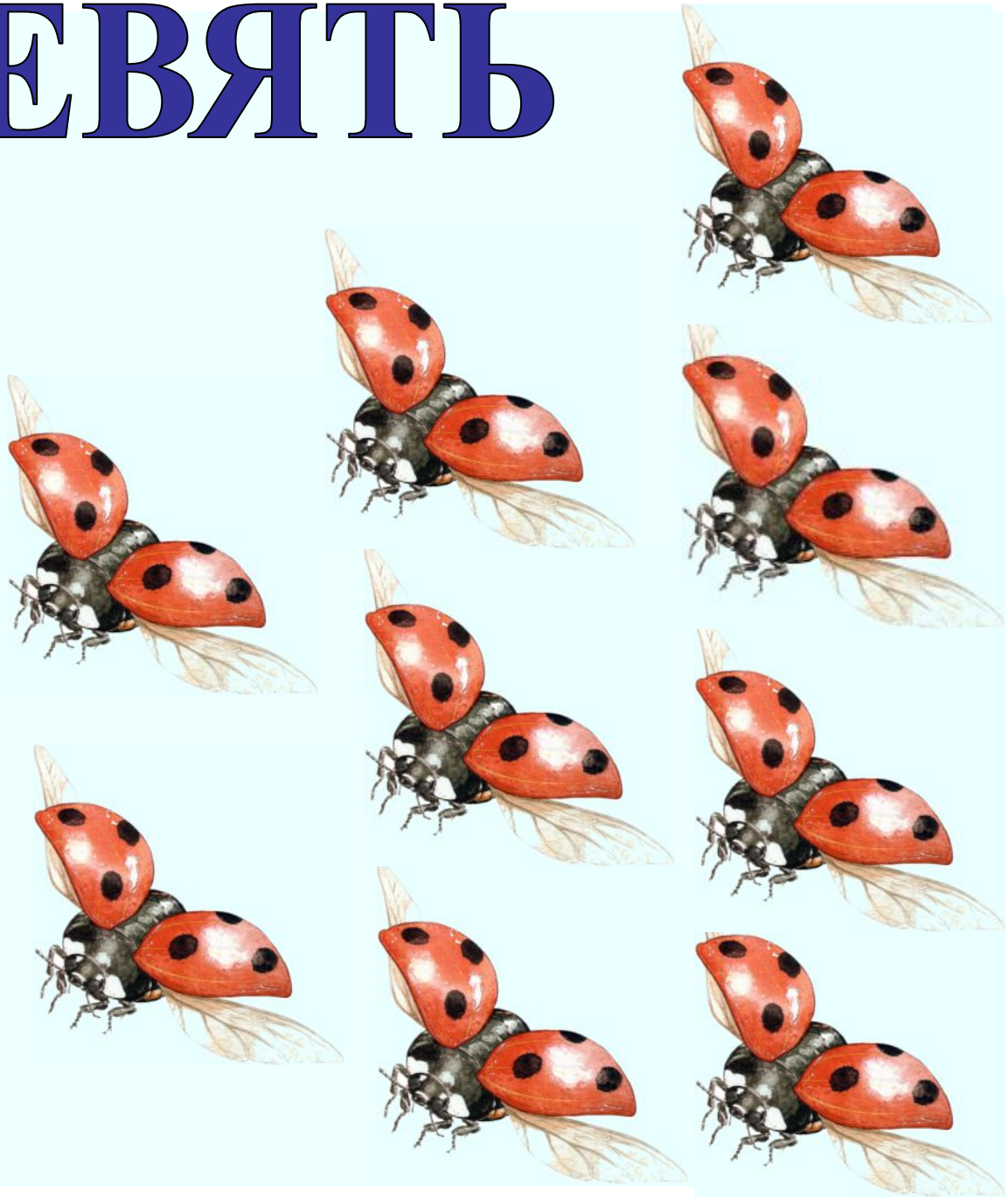