Математика малышам

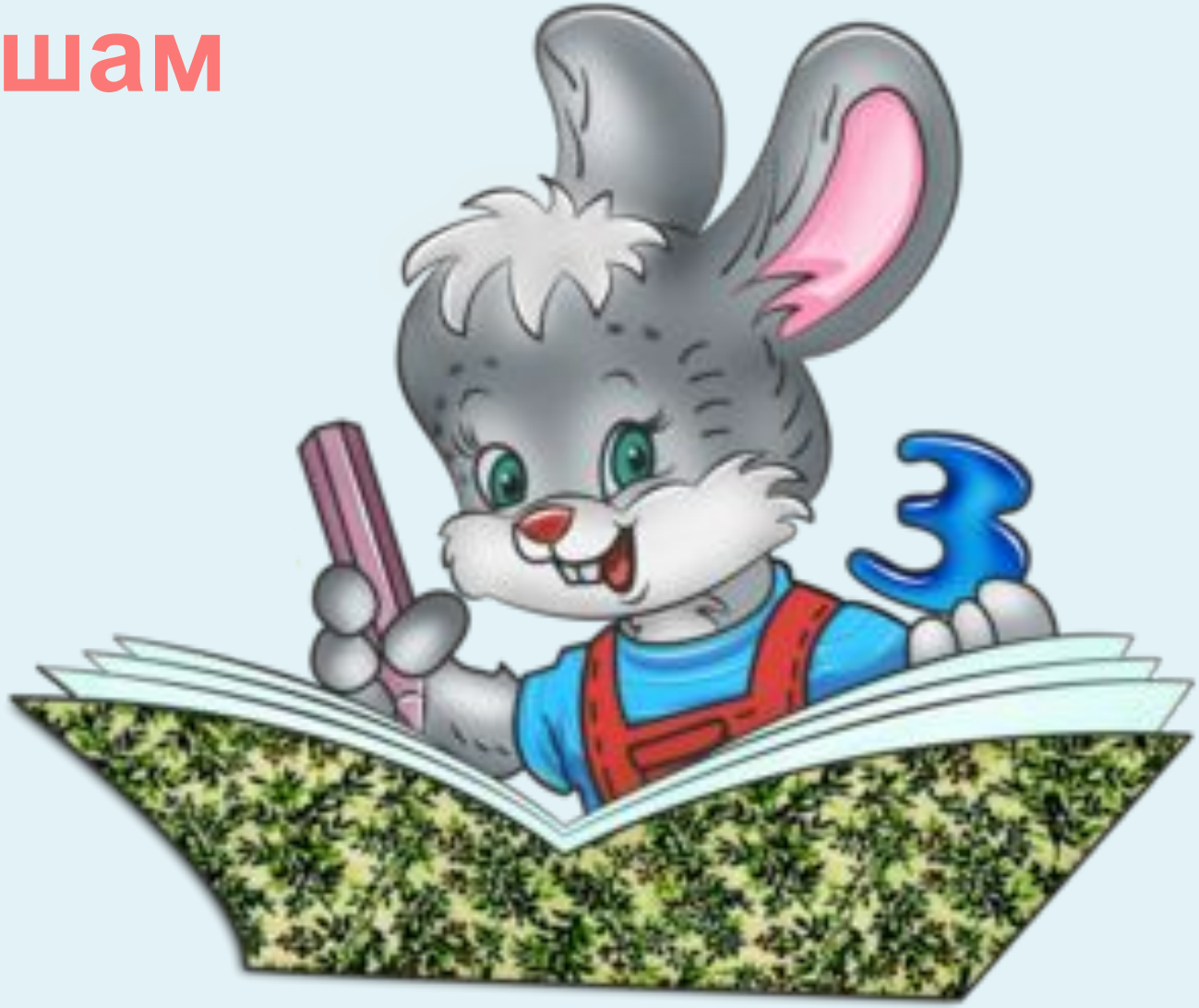

1

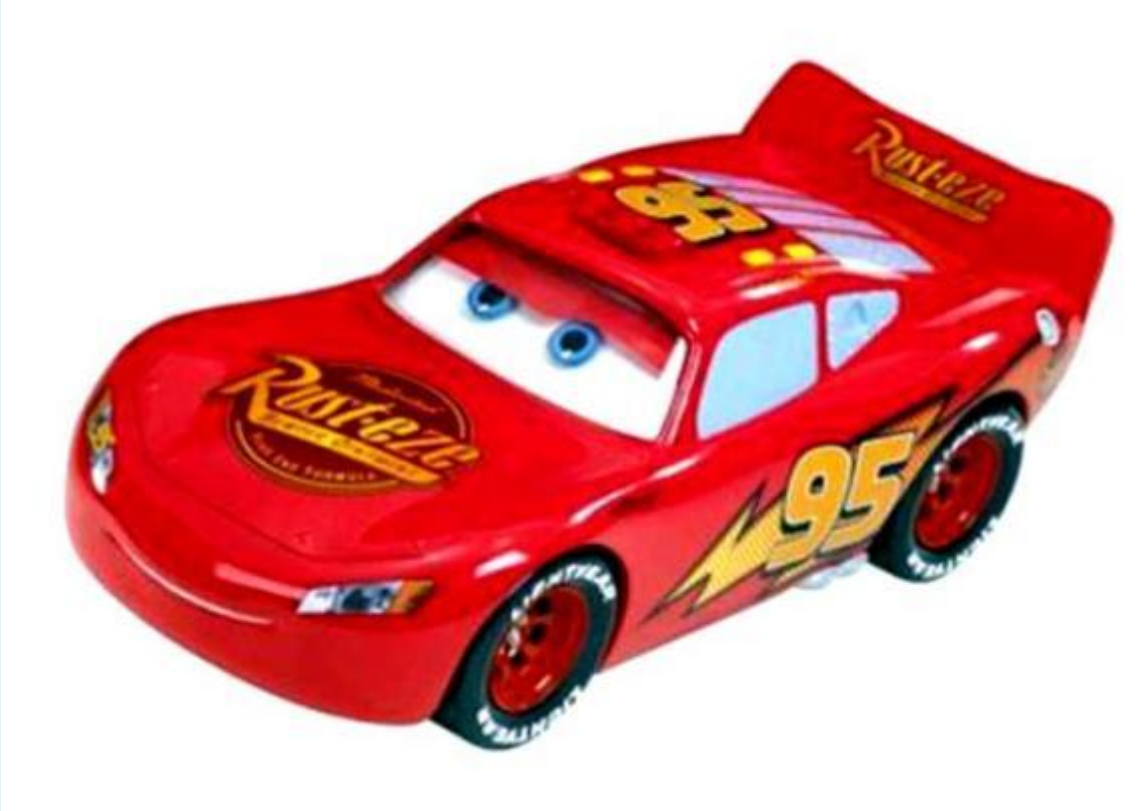

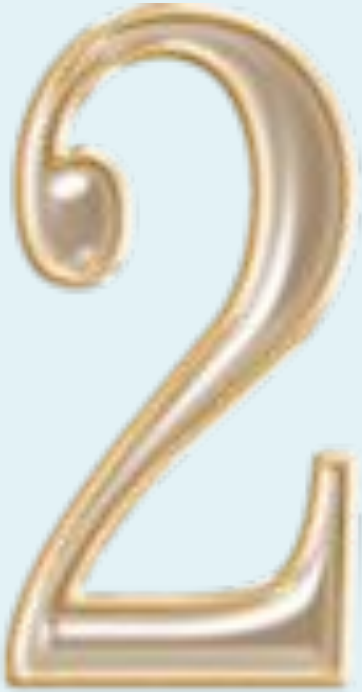
2

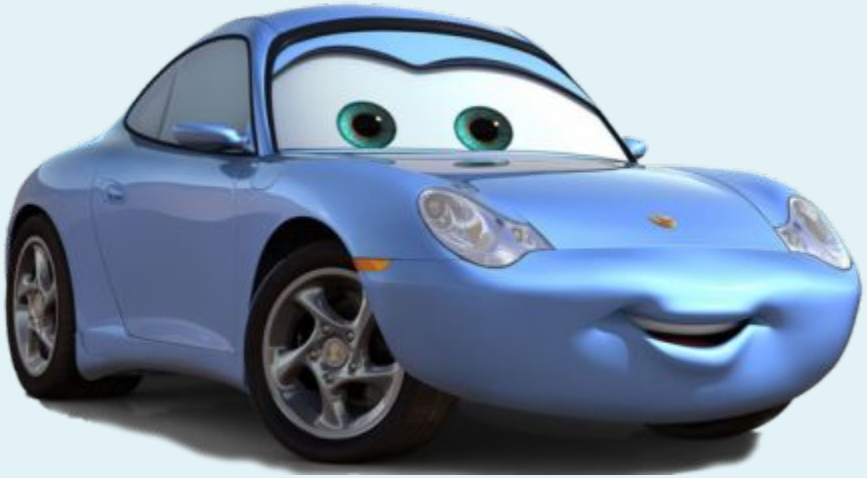

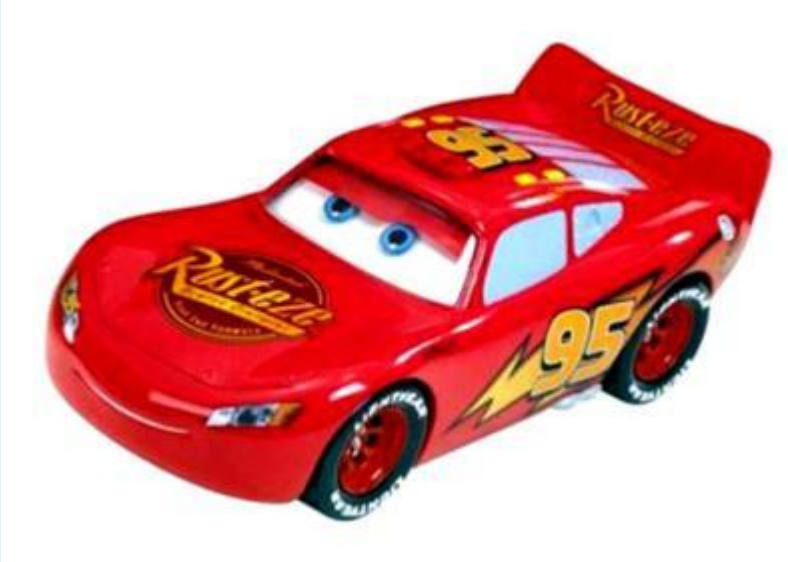
Rust-eze
95

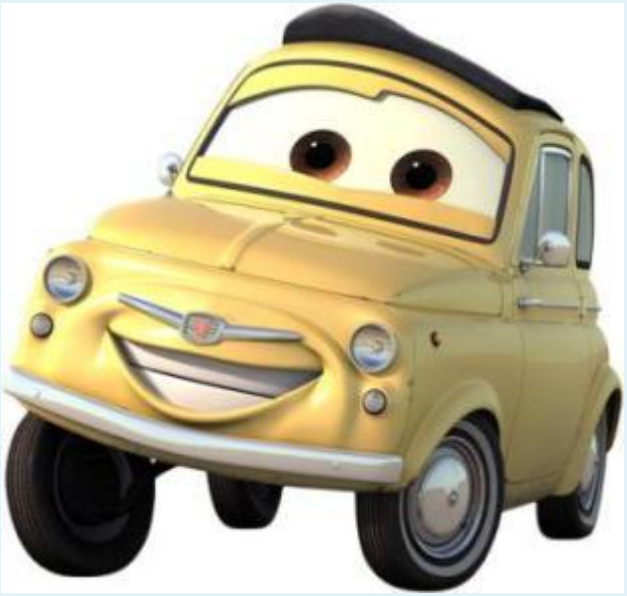

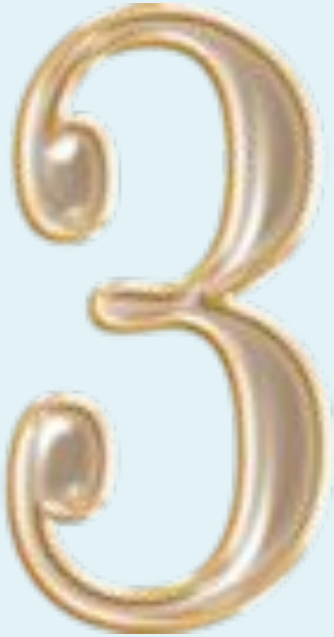
3

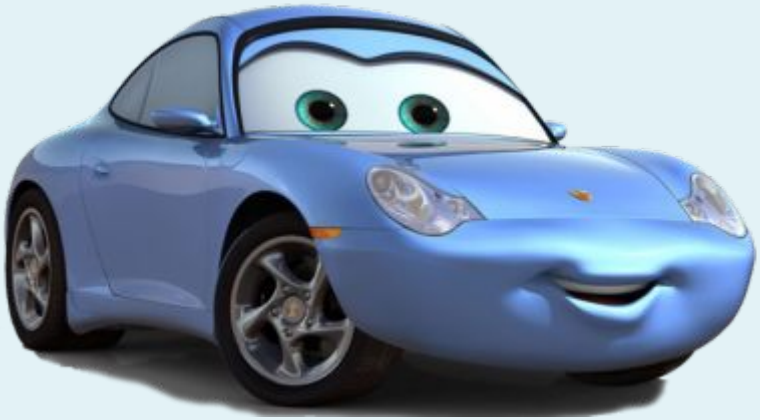

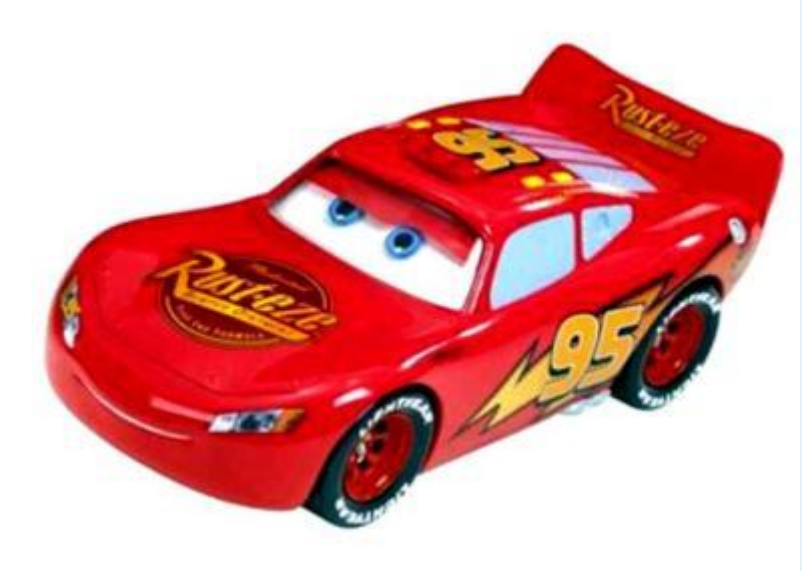
95

Сколько орешков у белочки?

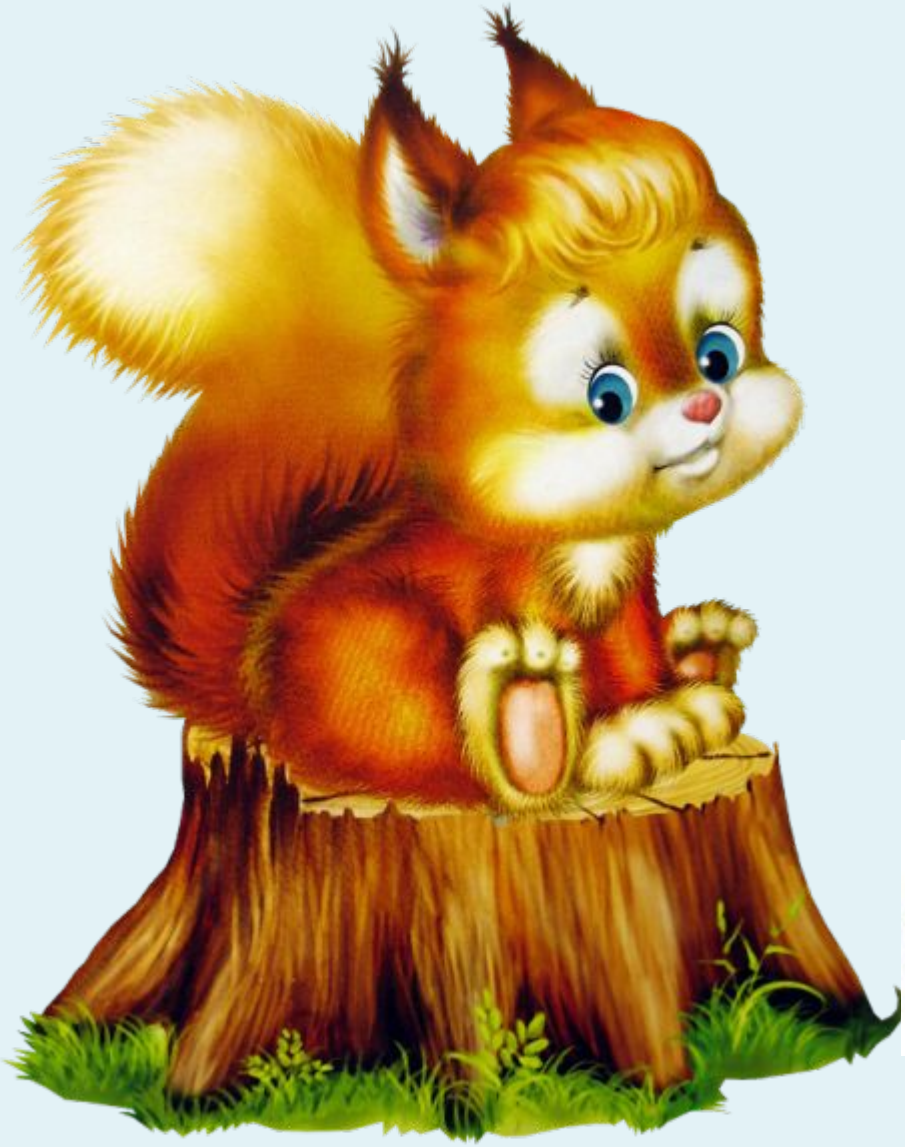

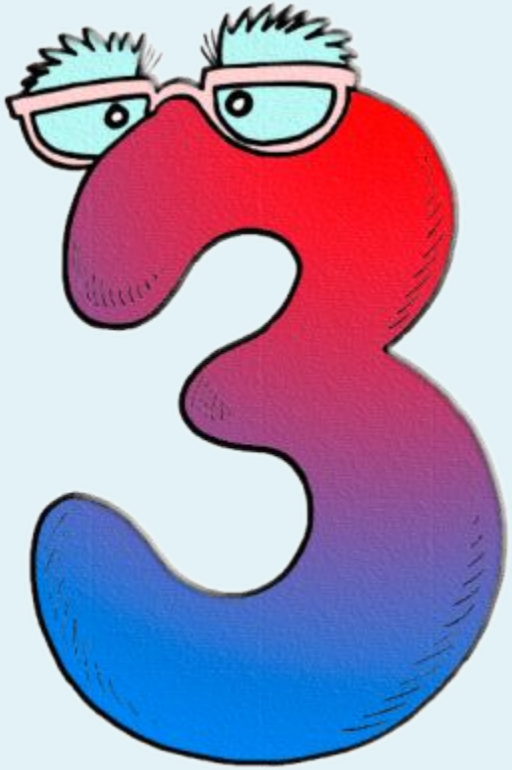

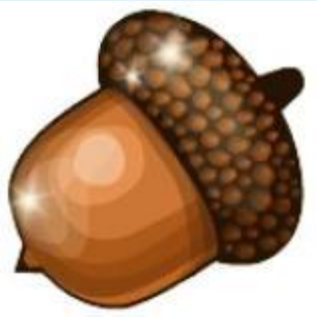

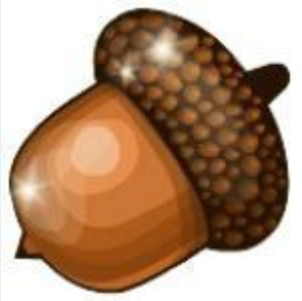

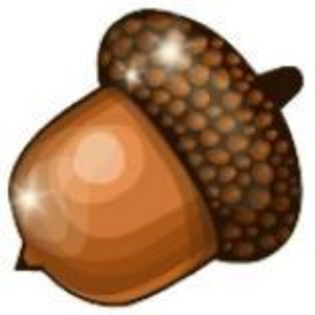

Сколько машинок подарили мальчику?

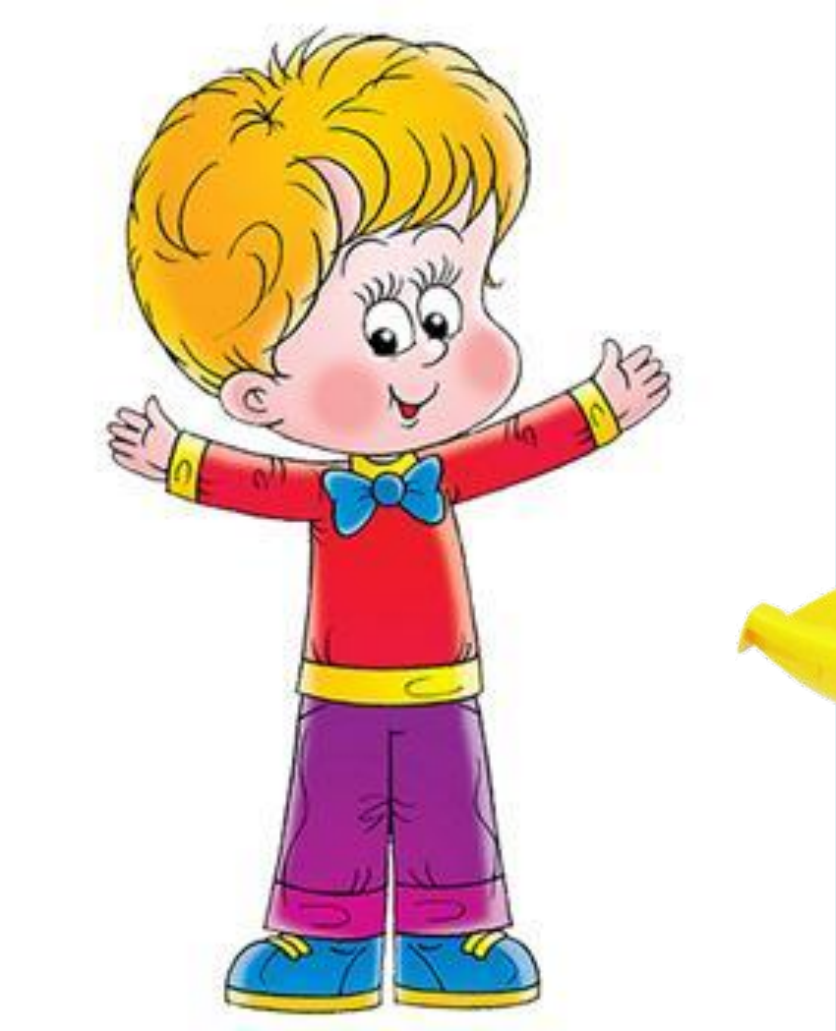

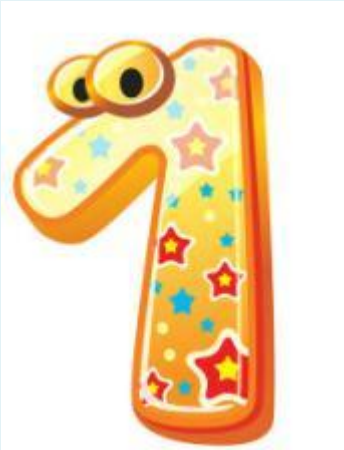

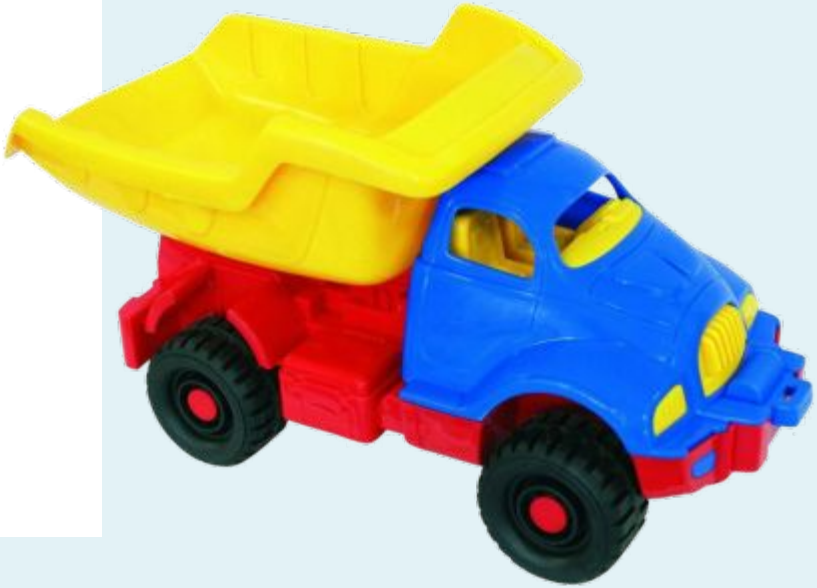

Сколько грибов нашел ежик?

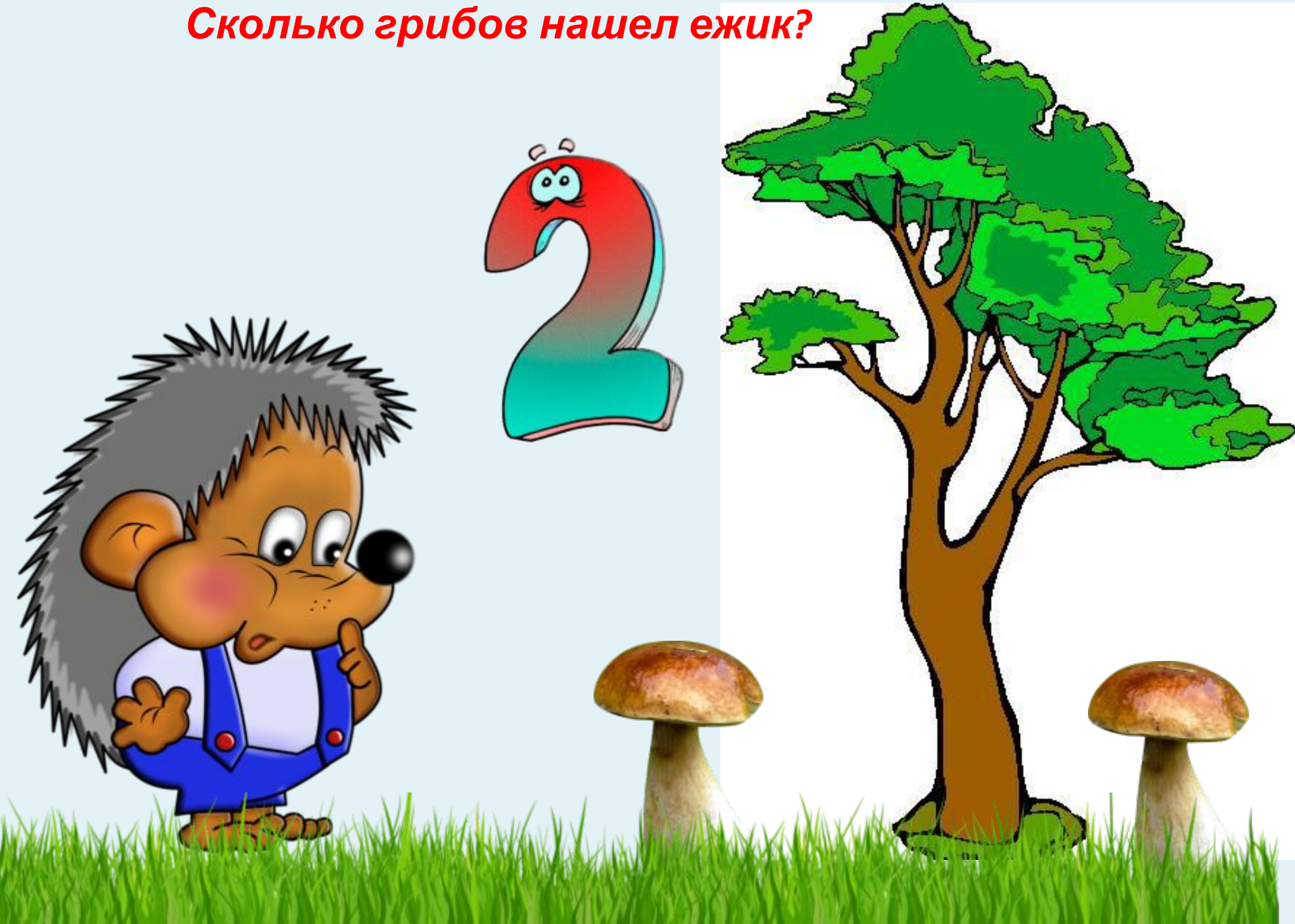

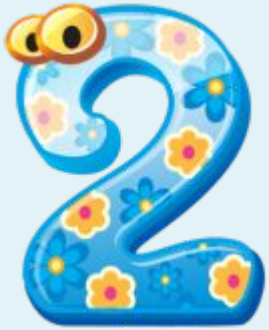

тест

1.

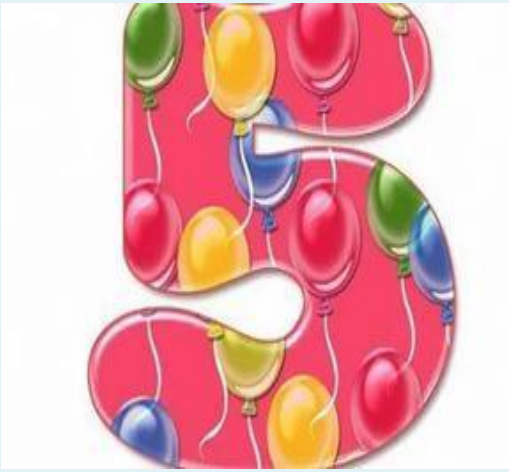

Выбери геометрическую фигуру (или фигуры) соответствующую вашему ответу.
2. Нарисуй на своём контрольном листе.

Две матрешки

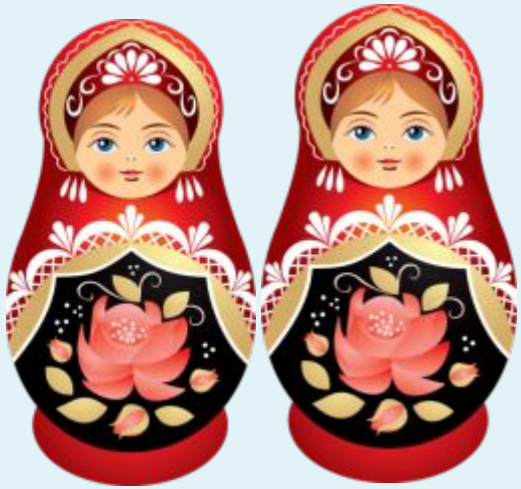

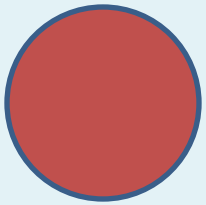

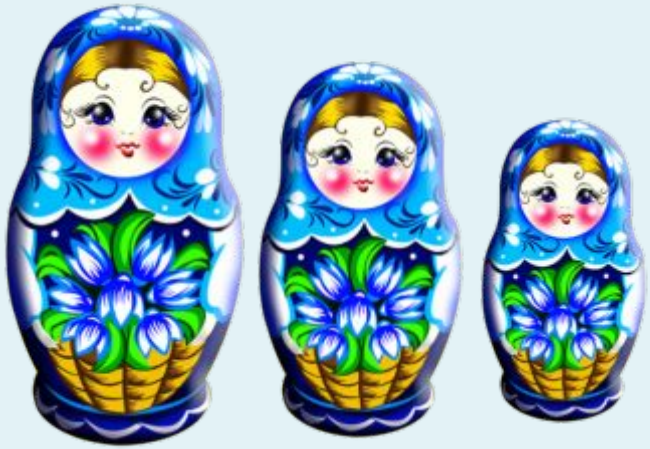

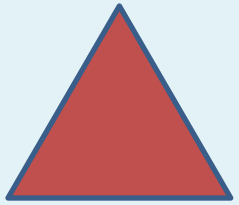

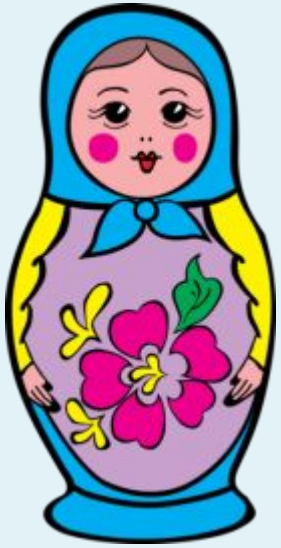

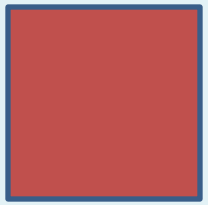

Три зайчика

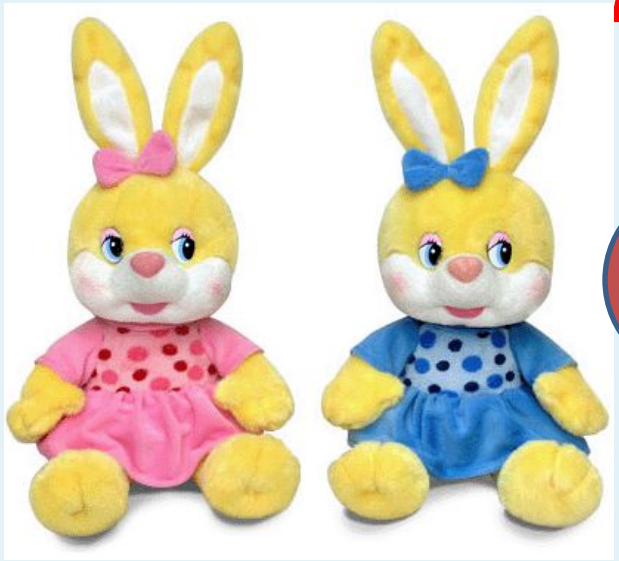

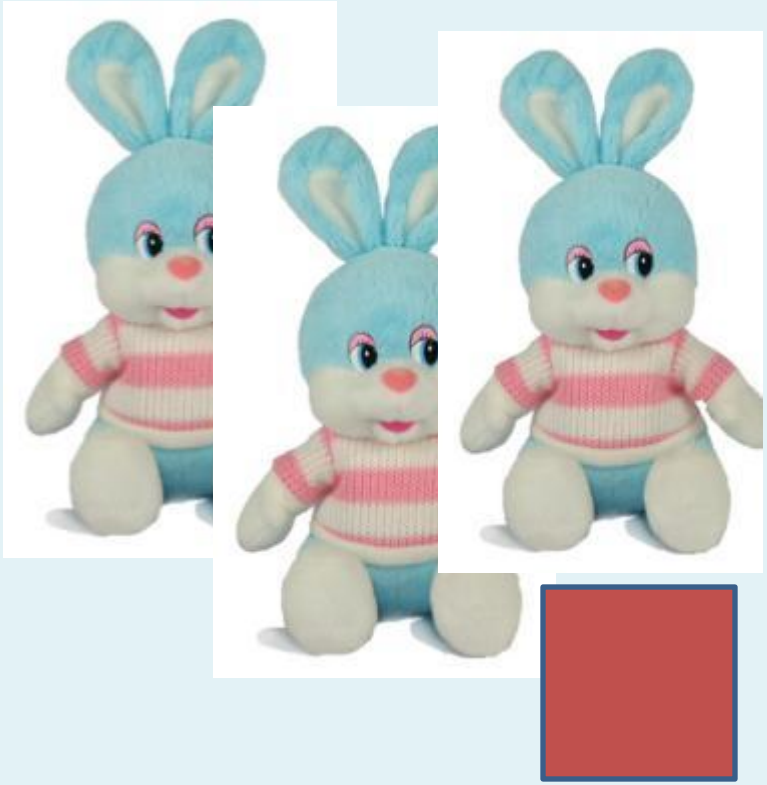

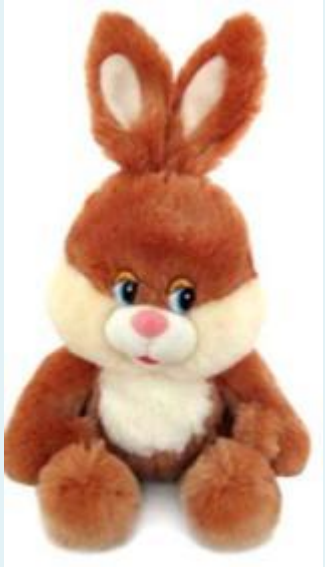

Цыфра 2

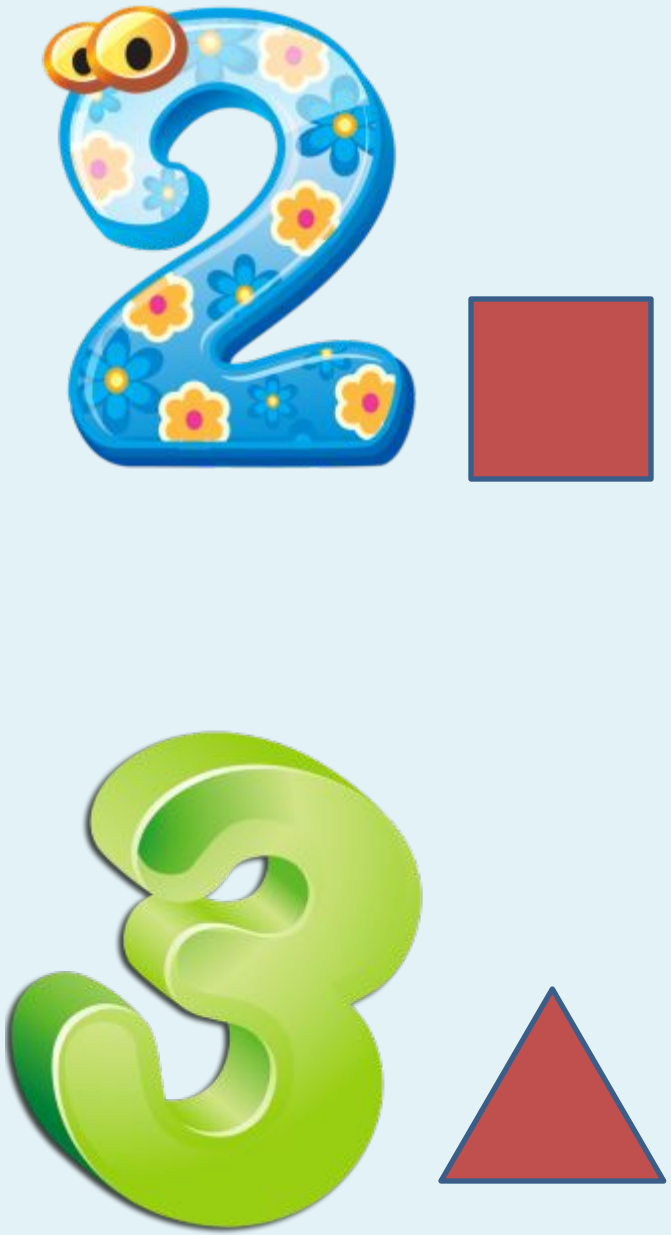

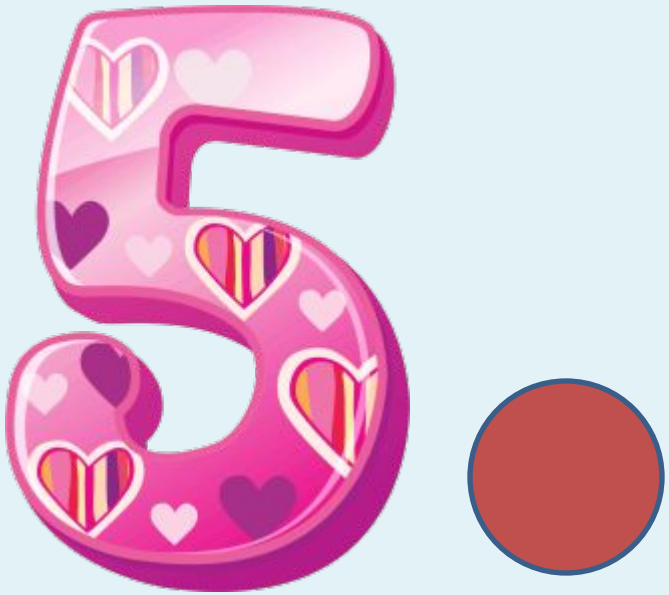

Цыфра 3

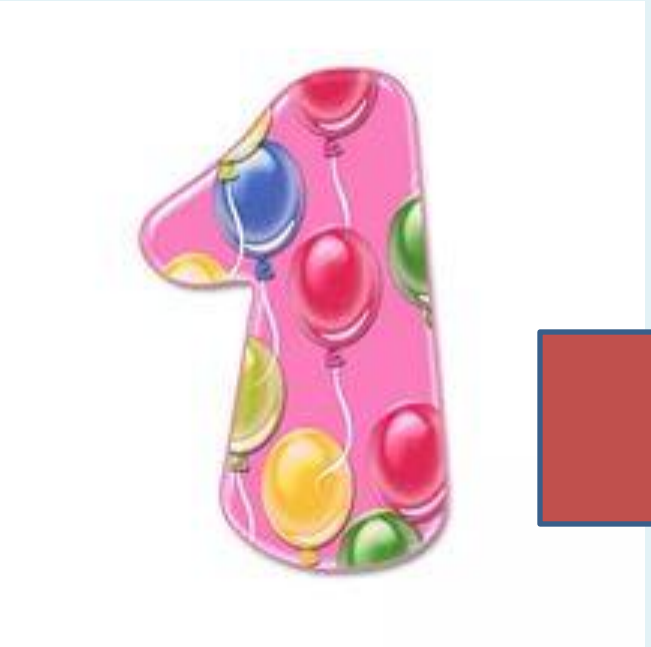

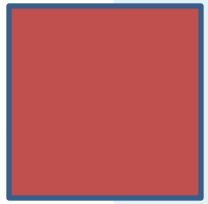

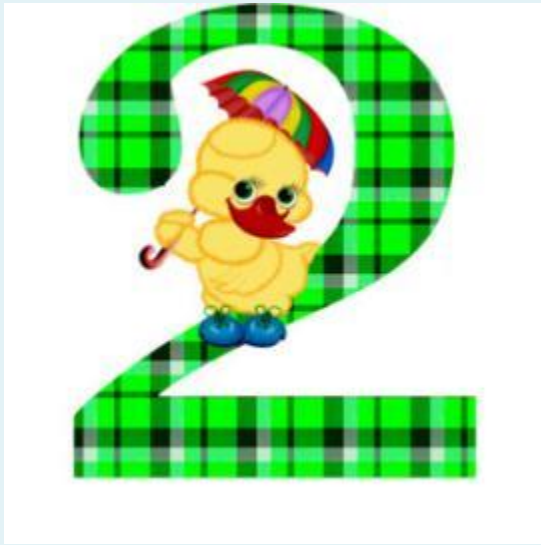

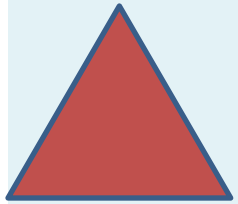

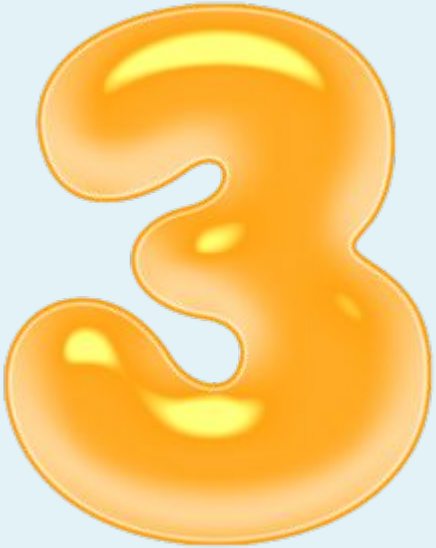

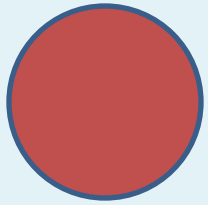

Цыфра 1

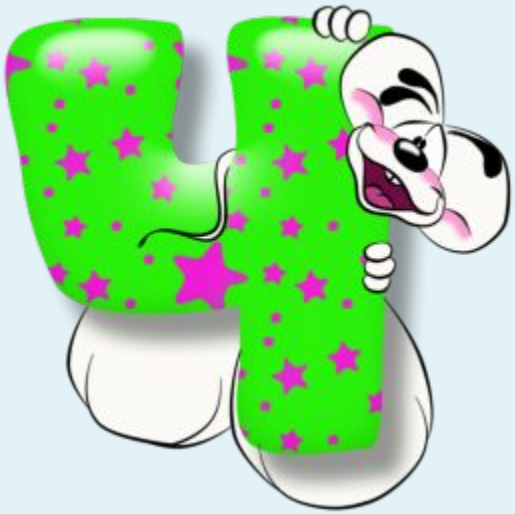

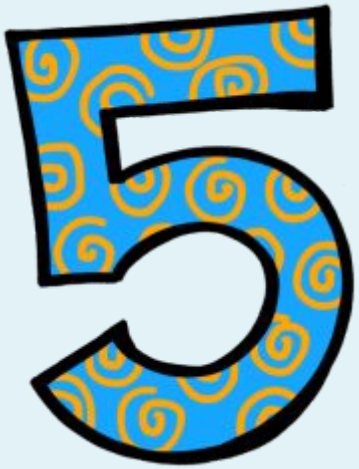

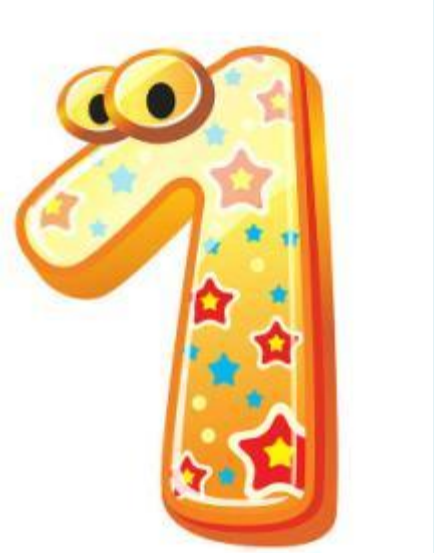

ответ

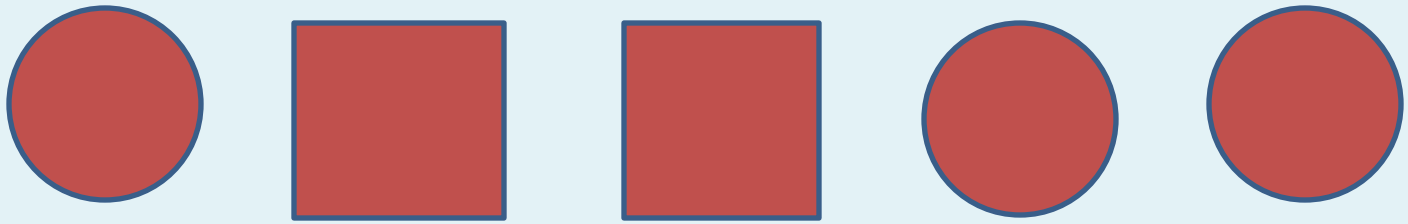

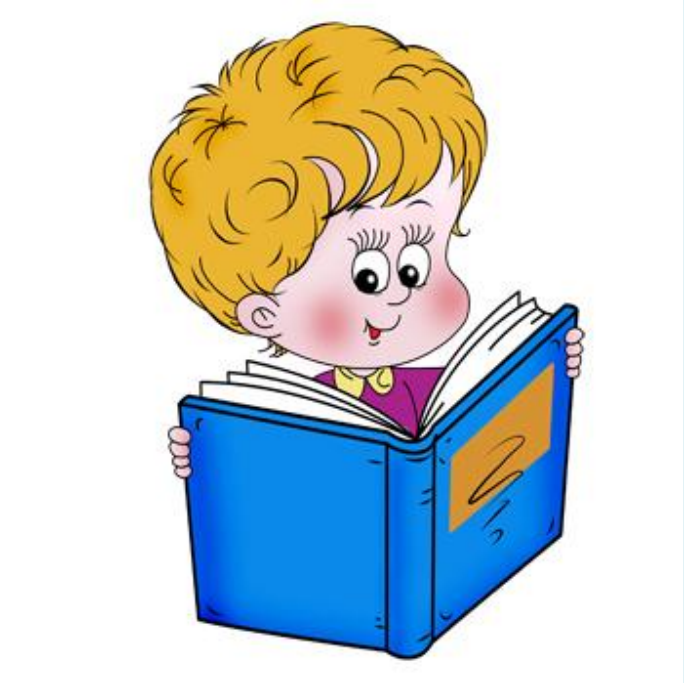

Автор Малинина Т.В. МАДОУ «Катюша»

- Источник:
- http://www.liveinternet.ru/users/aledrem/post273889231/
- https://yandex.ru/images/search?text