



# Сколько стрелок на часах?




Clock  
Template by Belle - [www.bellesprintables.com](http://www.bellesprintables.com)  
Print Fit to Page - Landscape




# Как называются стрелки?




#16555168




# Понаблюдаем как они движутся?



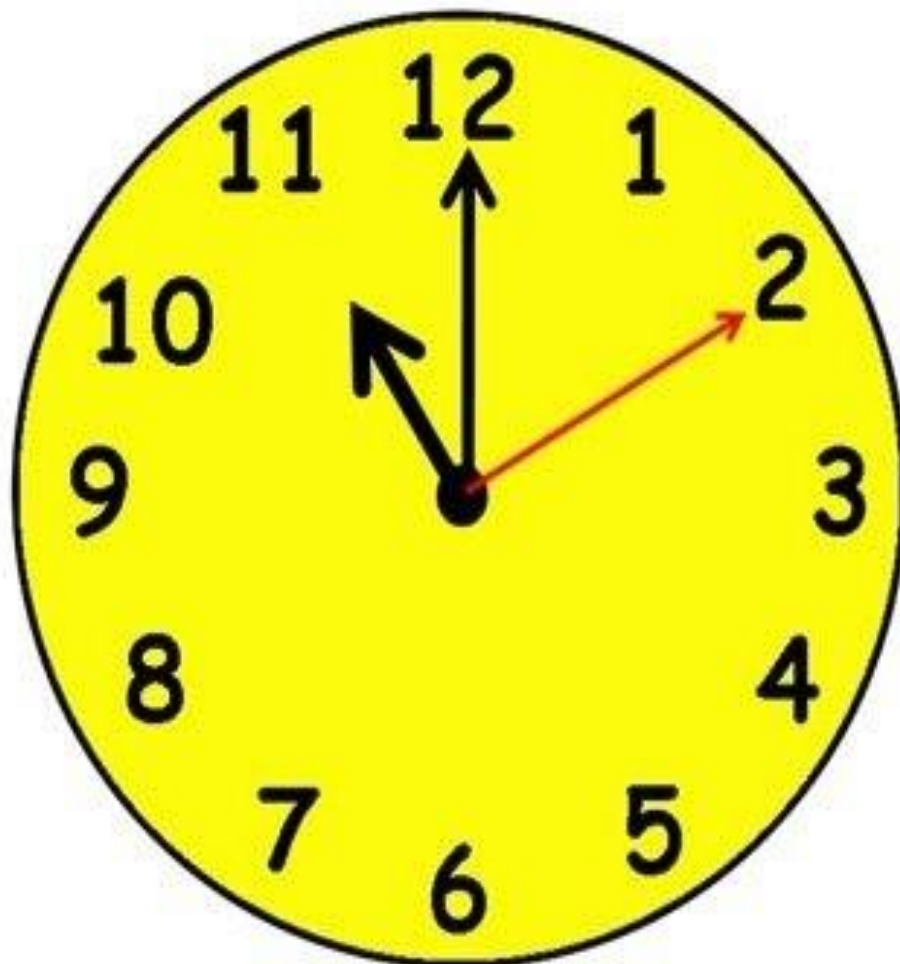
За какое время минутная стрелка  
проходит одно деление?



Какой отрезок времени выделен?



Вспомни!  
1 час = 60 минут





Секундная стрелка за это время  
проходит целый круг – 60 делений

allves.ru



1 минута = 60 секунд

allves.ru





На уроках  
физкультуры  
используют  
секундомер,  
при выполнении  
упражнений на  
время



Секундомер похож на часы, но его циферблат рассчитан на 1 минуту

