Математический диктант по теме «Нумерация. Числа от 1 до 20» Часть 2

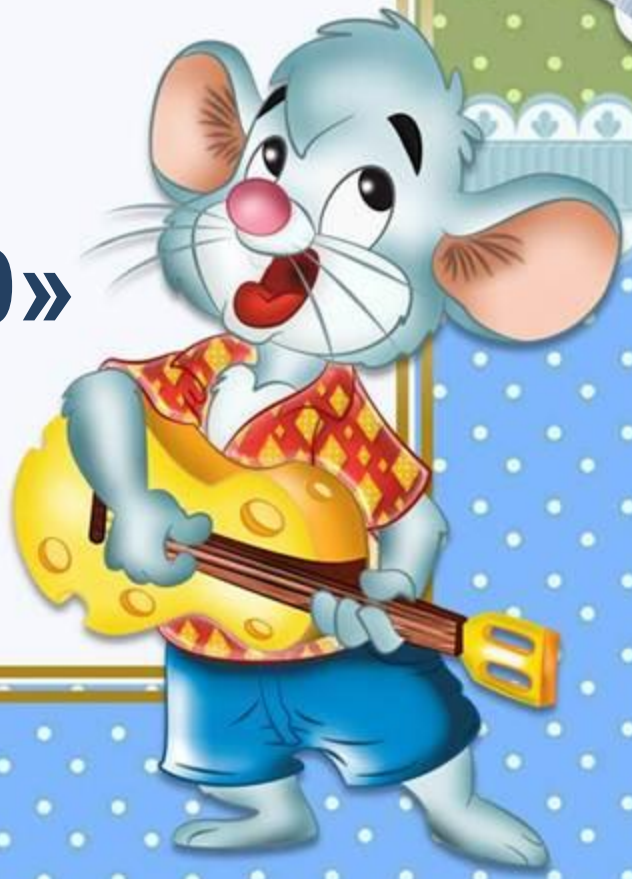

Автор презентации: Фокина Лидия Петровна, учитель начальных классов МКОУ СОШ ст. Евсино Искитимского района Новосибирской области

Запишите число, в котором 1 дес. и 5 ед.

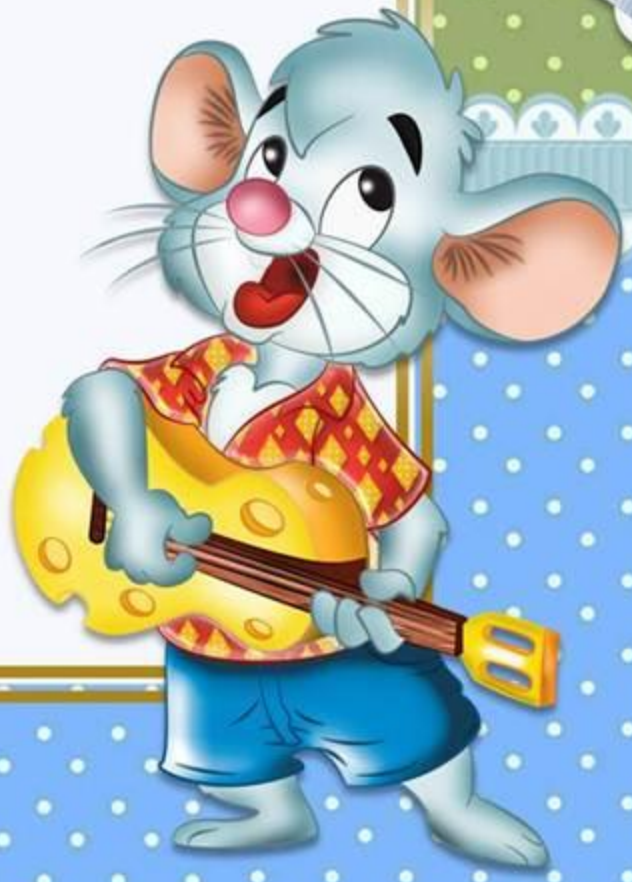

Вопрос 1

Сколько см в 1 дм?

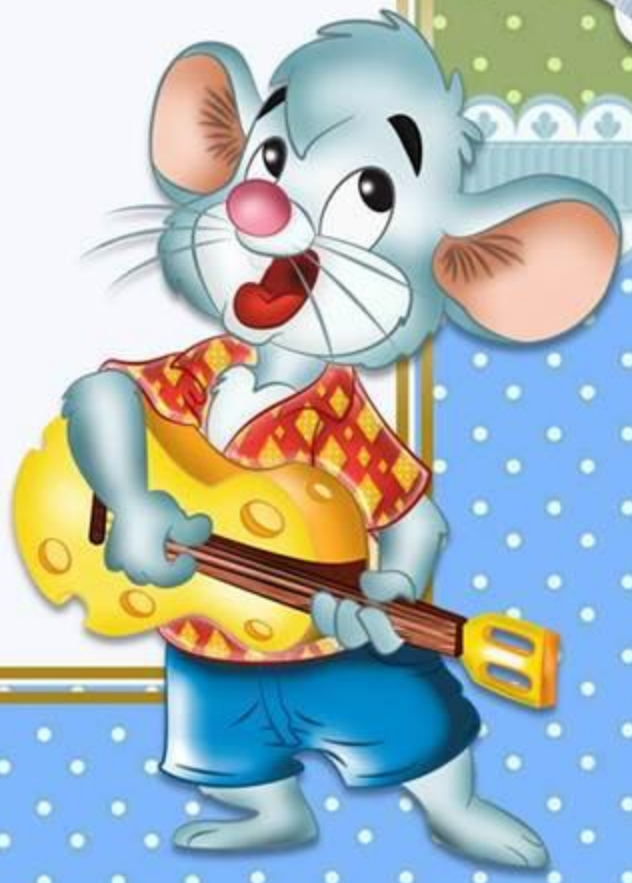

Вопрос 2

Найдите пропущенное число:

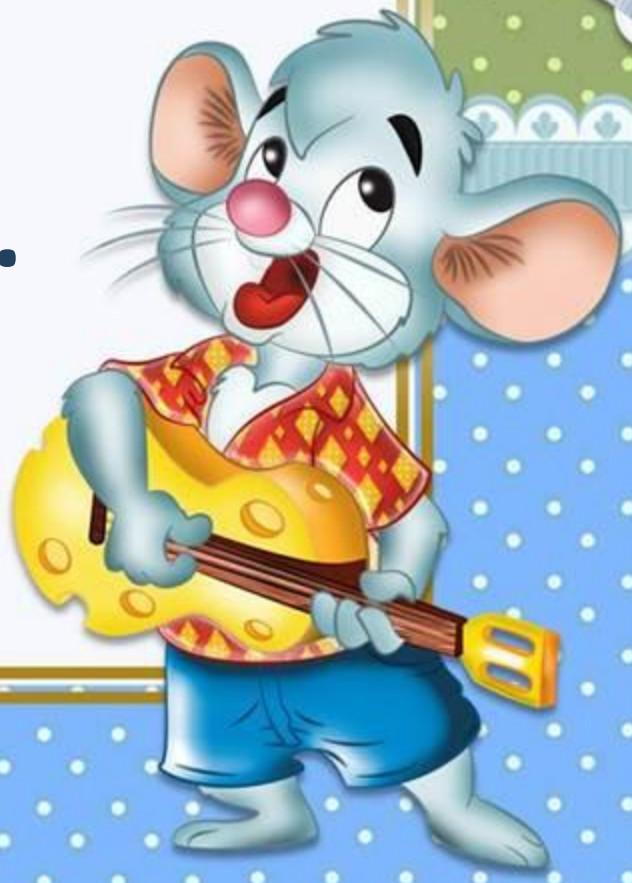

19, 18, …, 16, 15.

Вопрос 3

Число 17 уменьшите на 1.

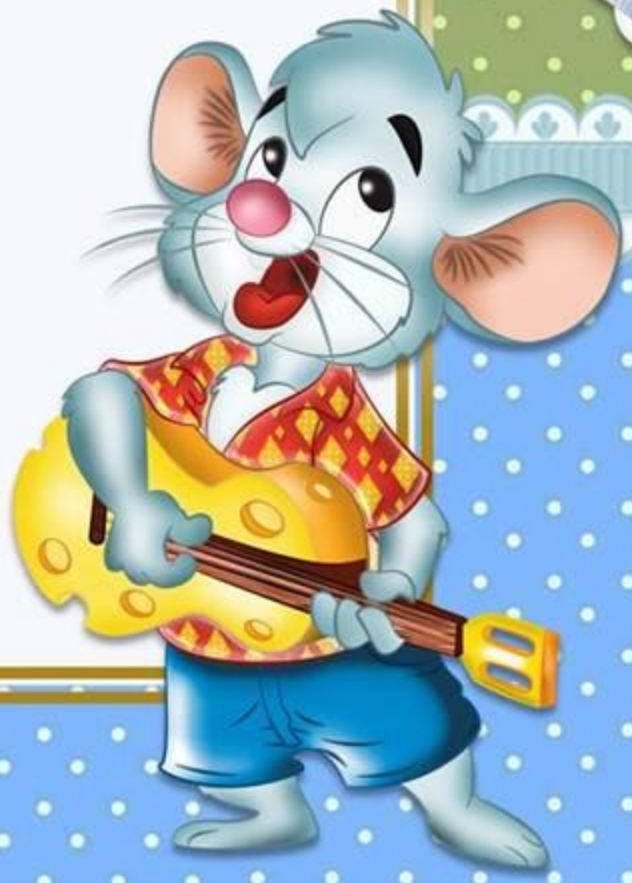

Вопрос 4

Сколько десятков в числе 20?

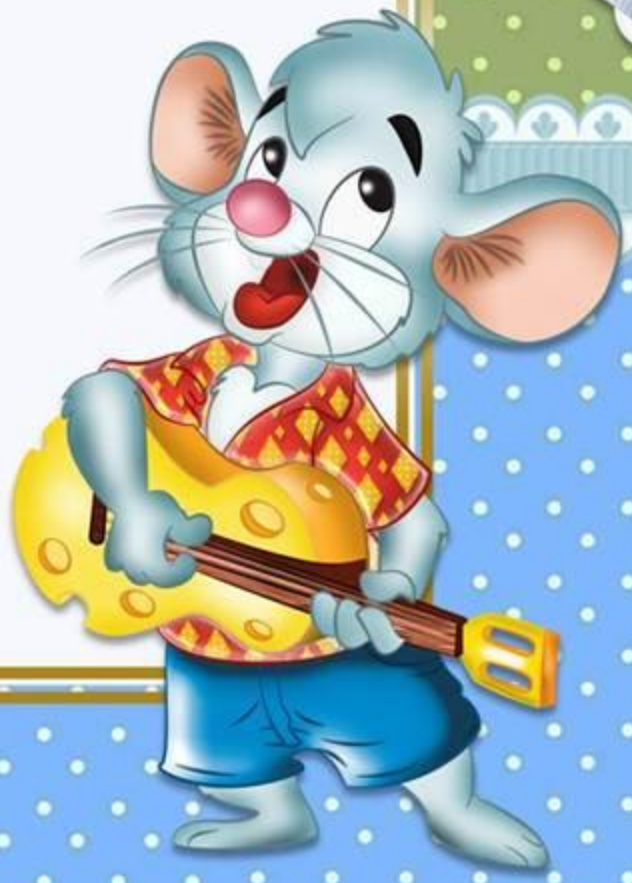

Вопрос 5

Коля начертил отрезок длиной 1 дм и 3 см. Выразите длину в см.

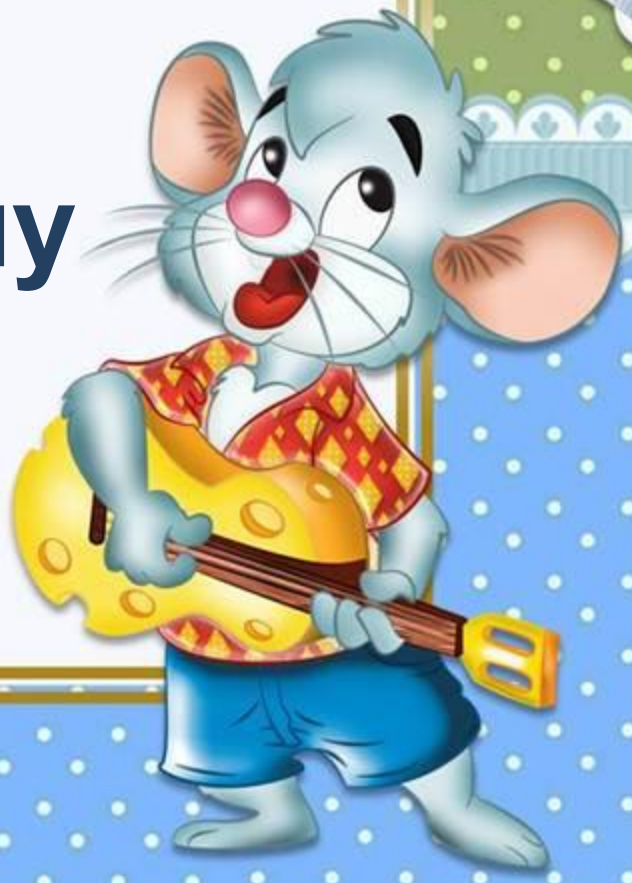

Вопрос 6

Запишите число, в котором 1 дес. и 6 ед.

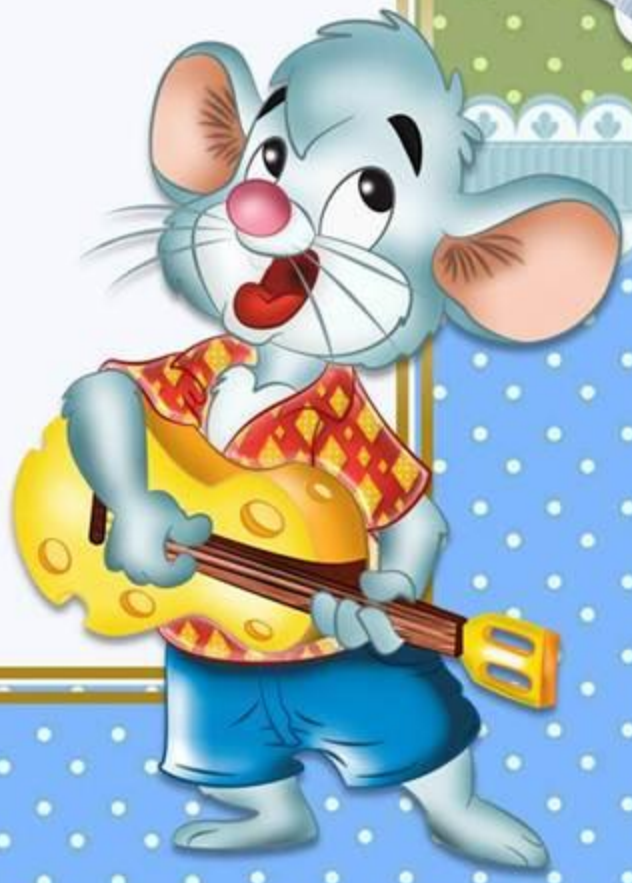

Вопрос 7

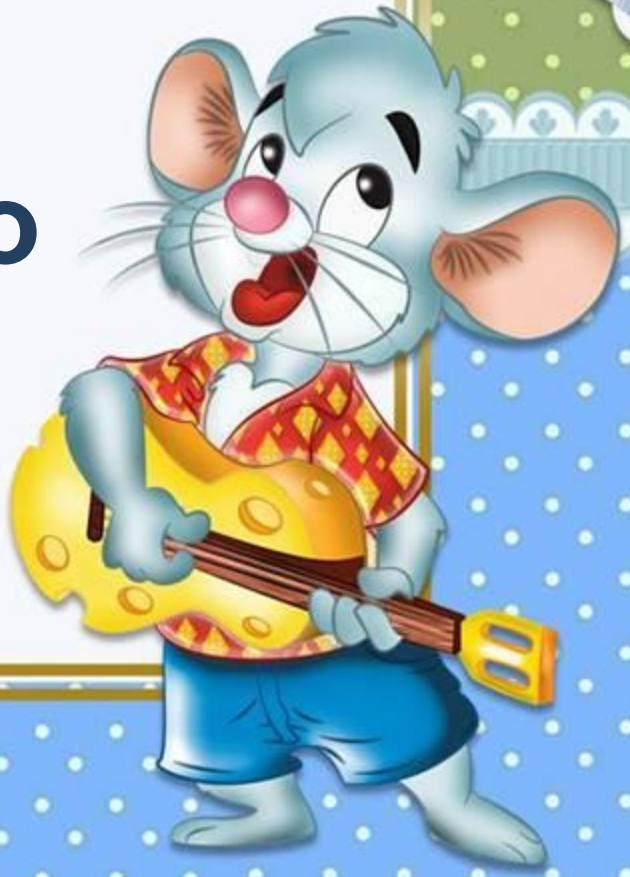

На столе 4 стакана и столько же вилок. Сколько предметов на столе?

Вопрос 8

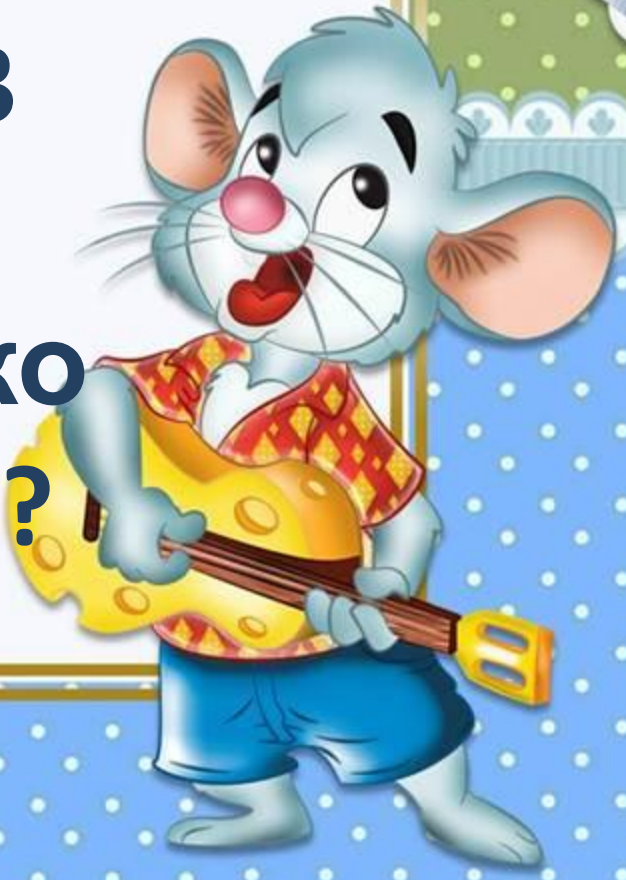

На пляже загорает 7 ребят, а купается на 3 человека больше. Сколько ребят купается?

Вопрос 9

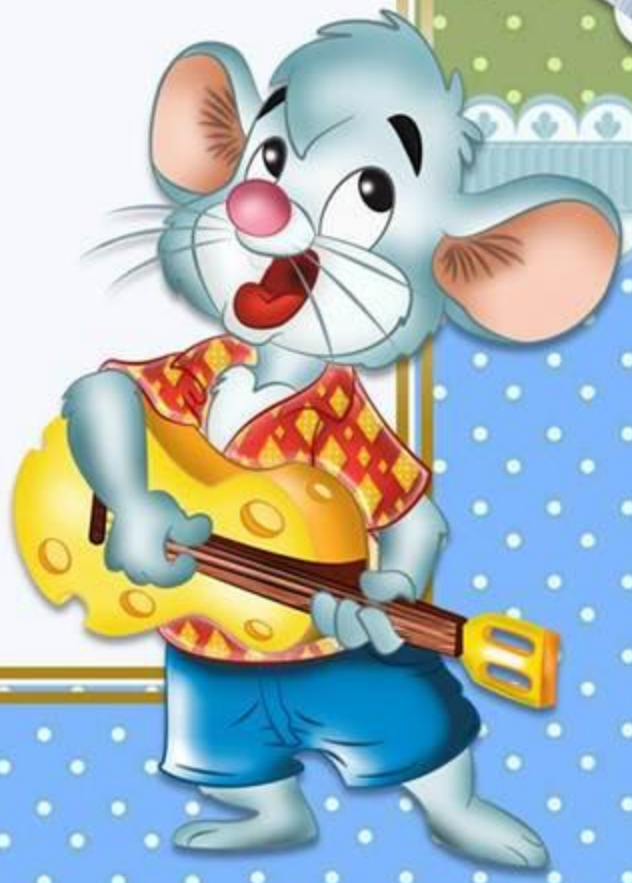

Запишите число, в котором количество десятков и единиц одинаково.

Вопрос 10

Проверьте себя

1. 15
2. 10
3. 17
4. 16
5. 2

©Ранько Е. А.

Информационные источники

Автор шаблона: Ранько Елена Алексеевна http://elenaranko.ucoz.ru/
Фон в крапинку:
http://4.bp.blogspot.com/-dZ3Klst6j7I/U3rIjxVfcwI/AAAAAAAALGA/MhjAkFLUUXY/s1600/jAKFBDSGjd8Fd.jpg
Бант: https://img-fotki.yandex.ru/get/15513/199839678.450/0_10c8a6_f9d40843_orig
Шнуровка: https://img-fotki.yandex.ru/get/9305/163781271.a2/0_c7587_b290821f_orig
Мышонок: https://img-fotki.yandex.ru/get/15511/205946860.3/0_11381e_706f9a40_orig
Бордюр: http://papus666.narod.ru/clipart/t/tesm/prosh63.png
Алимпиева М. Н., Векшина Т. В. Математические диктанты. 1 класс. М.: ВАКО, 2017

На момент создания ресурса все ссылки являются активными!

©Ранько Е. А.