Прибавление числа 6

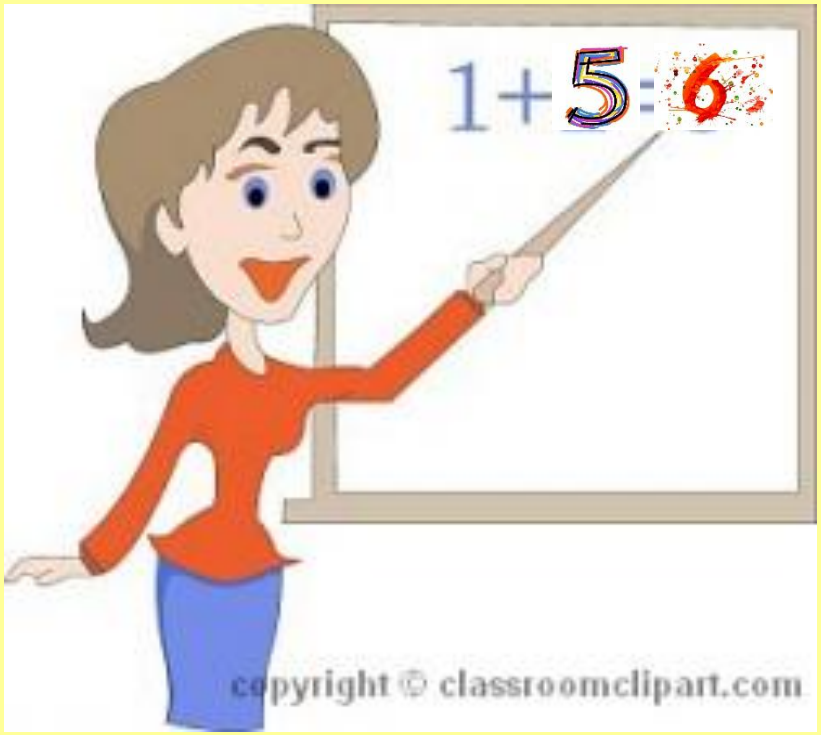

- **Составила:**

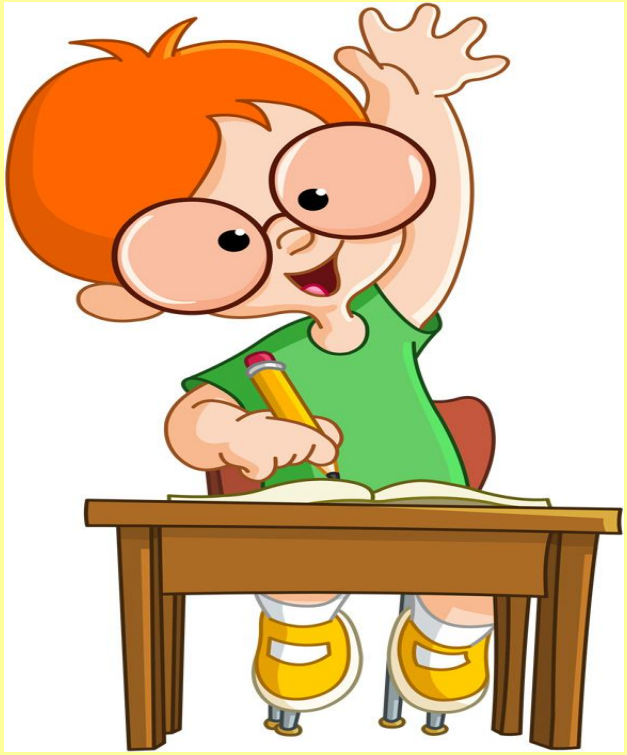

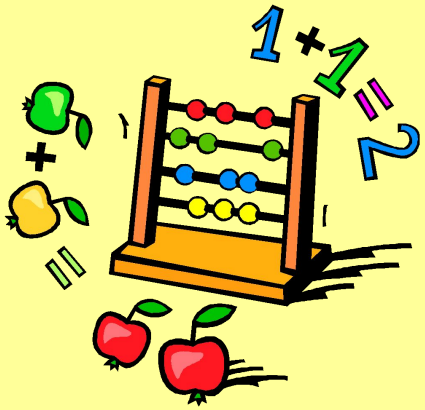

УСТНЫЙ СЧЁТ

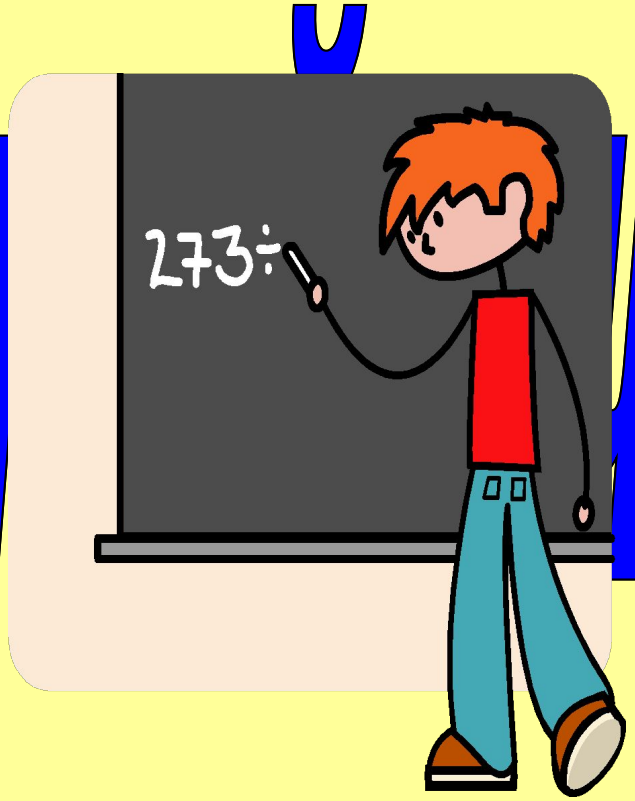

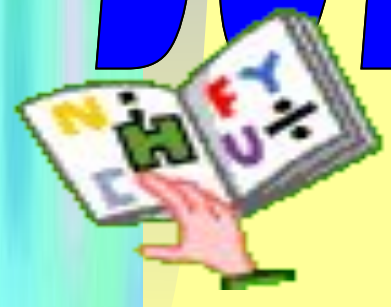

Назови следующее число

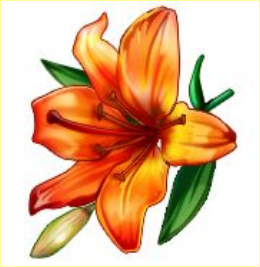

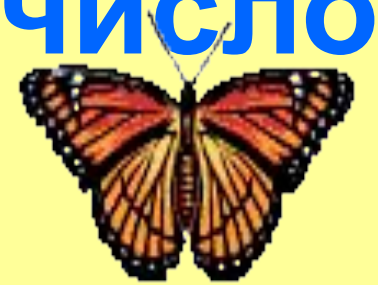

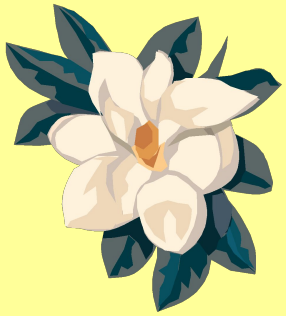

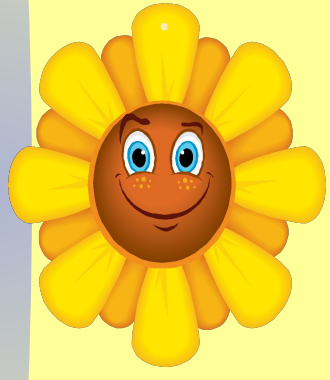

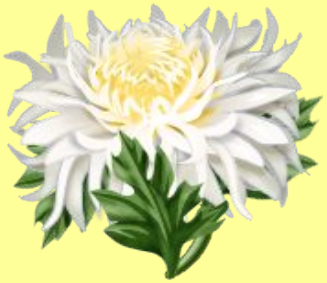

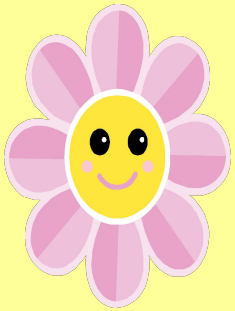

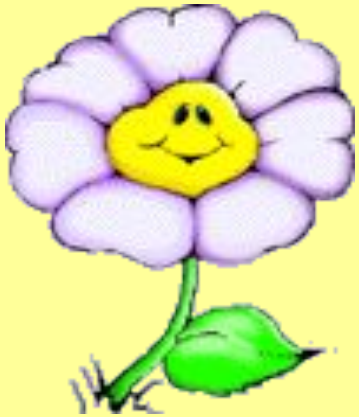

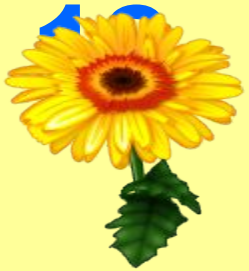

В аквариуме у Гоши плавали рыбки. Он купил ещё 3рыбки.

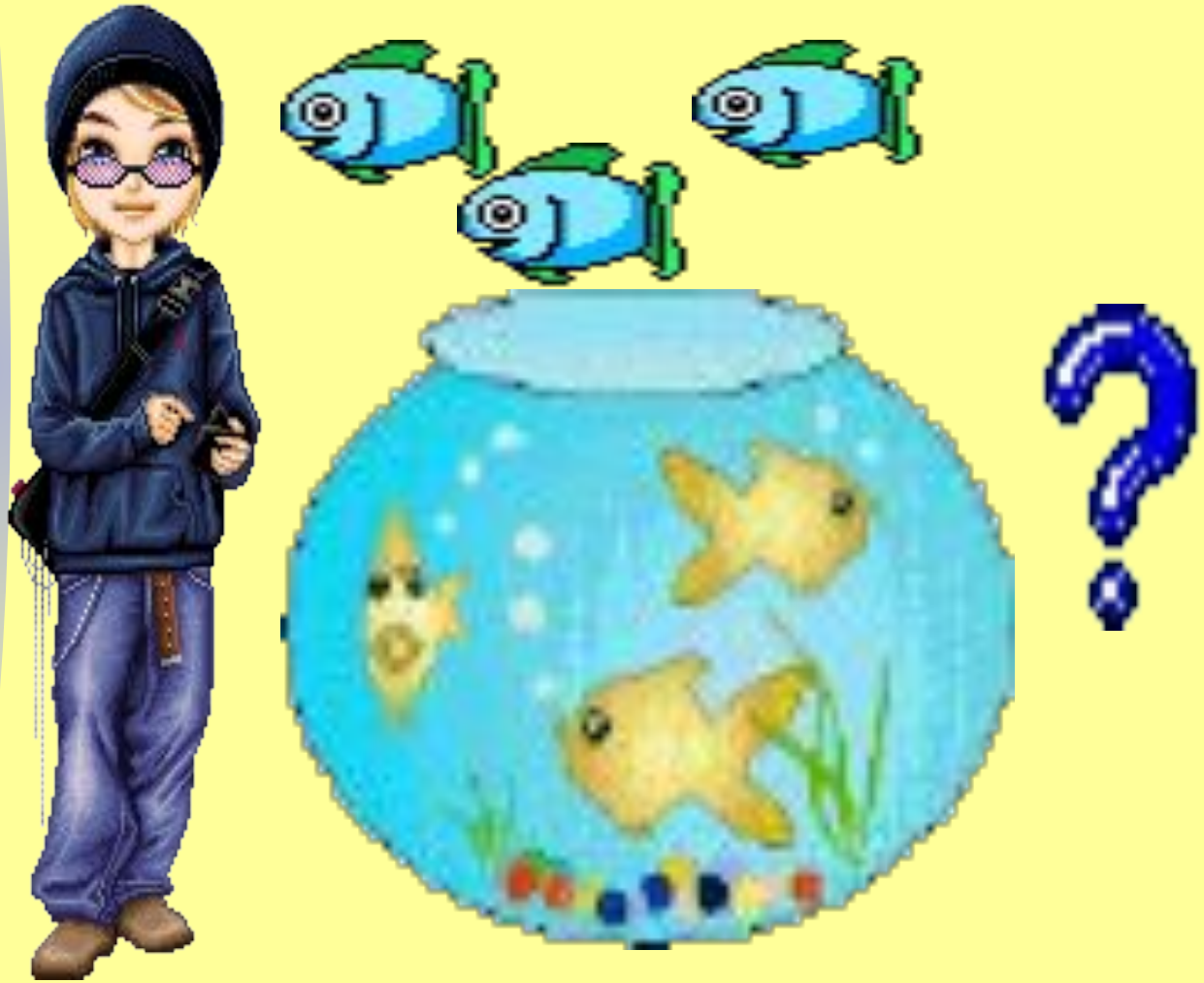

Помоги Тигре прийти в гости к Винни -Пуху.

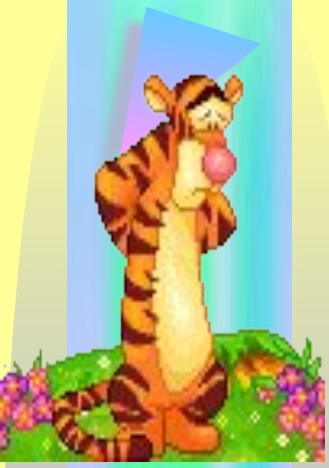

+3

4

-2

2

+5

7

-3

4

+4

8

-2

6

- 5

1

спасибо

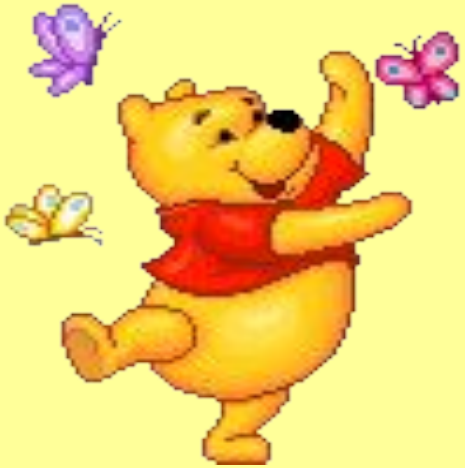

Помоги Мики Маусу, раскрась одним цветом те числа, сумма которых равна 6.

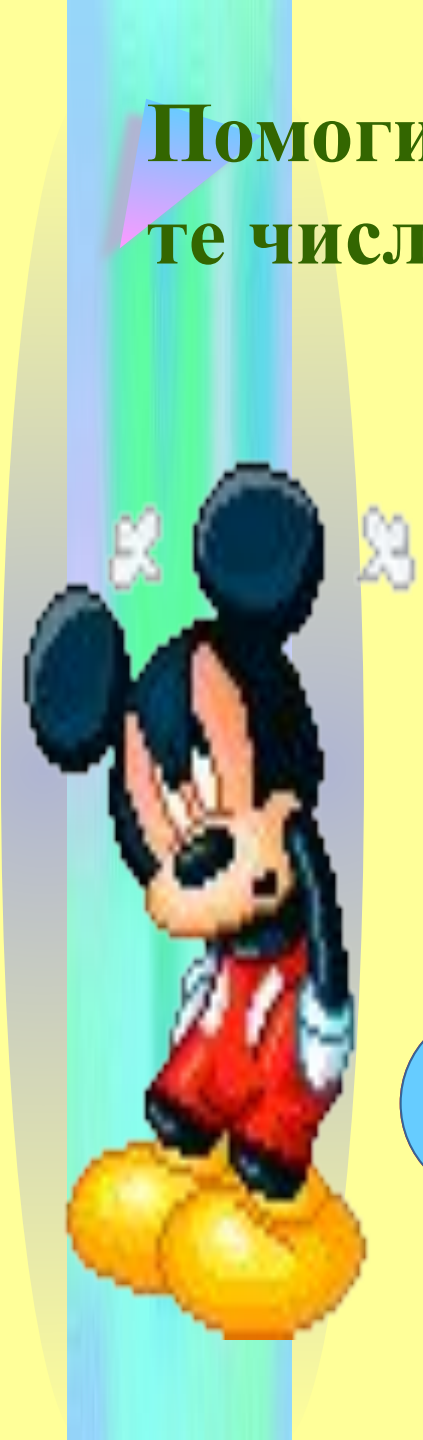

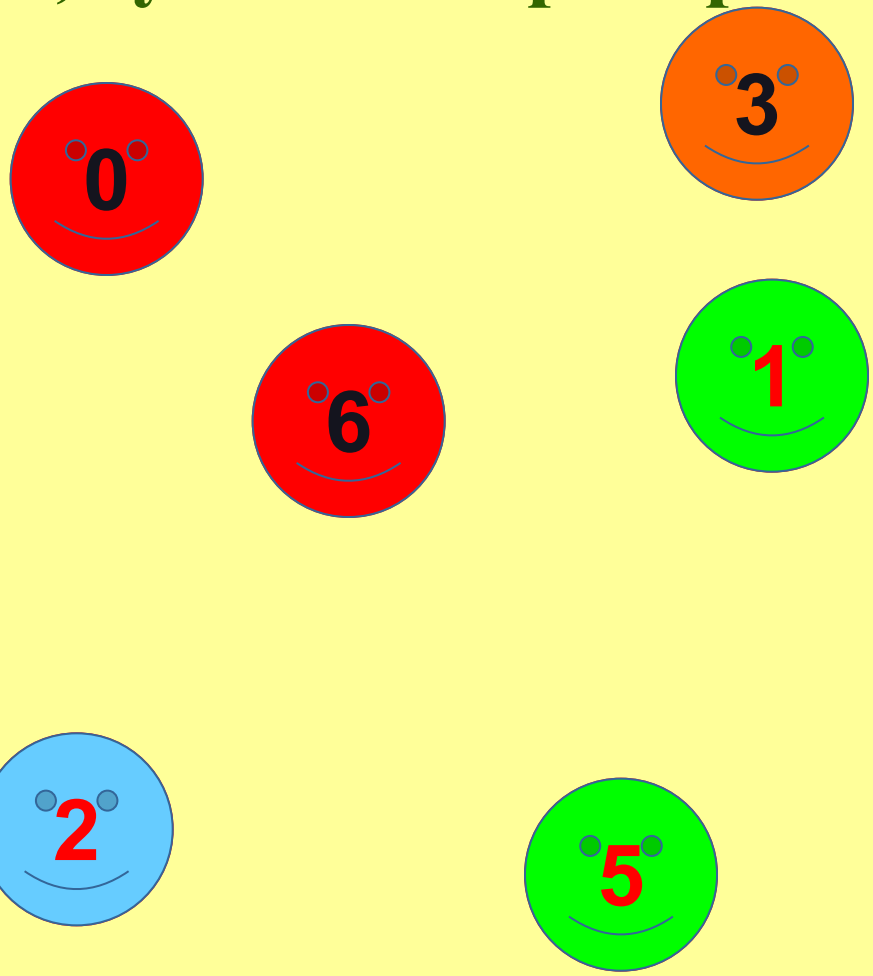

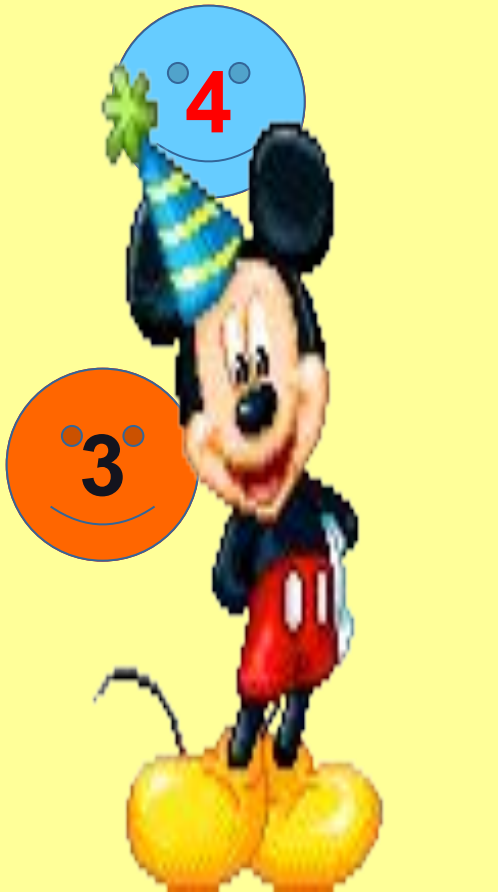

Таблица сложения числа 6

5	+	6	=	11
6	+		=	12
7	+		=	13
8	+		=	14
9	+		=	15

Состав числа 6

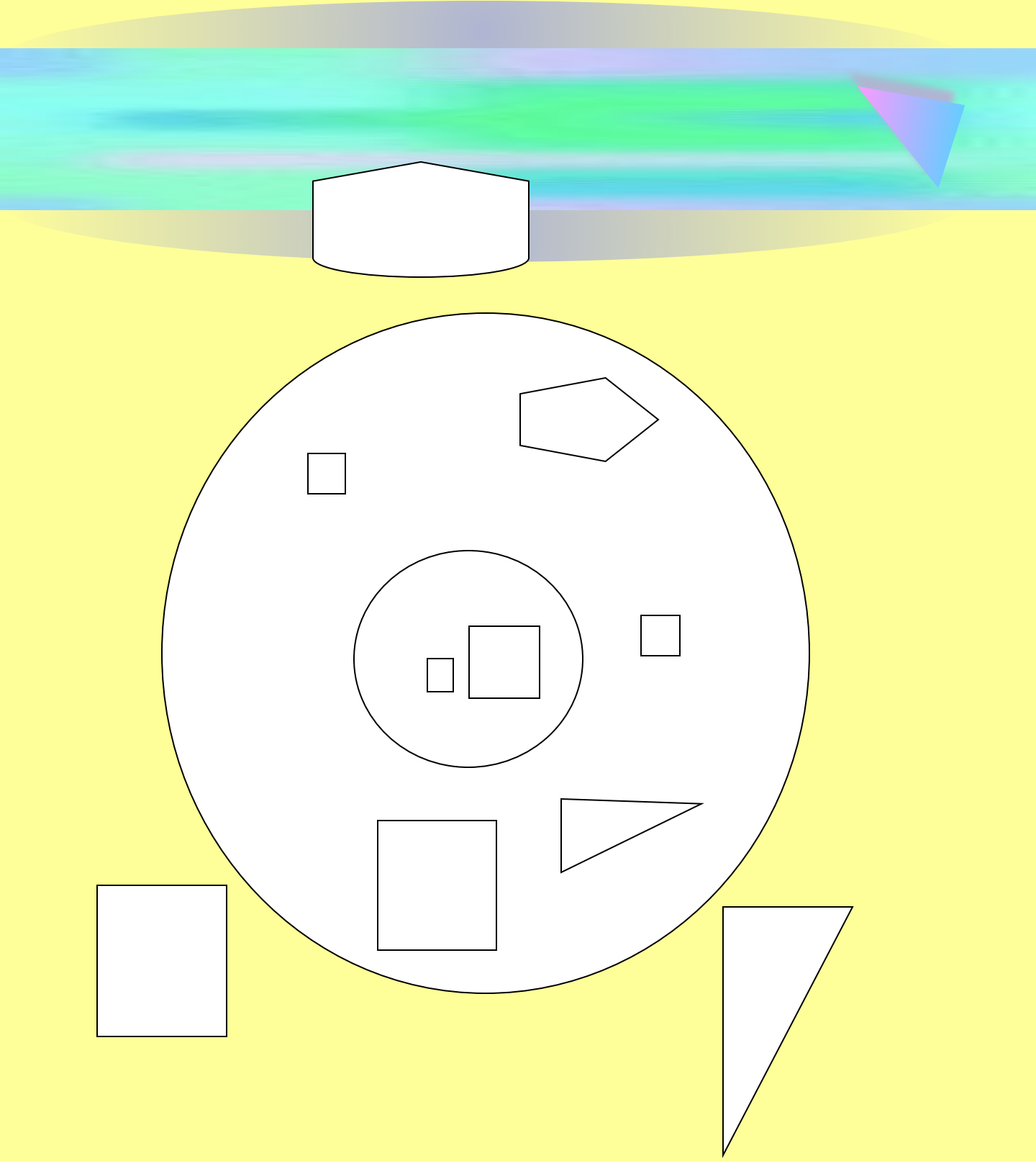

5	4	3	2	1
1	2	3	4	5