Мы – внимательные!

Мы – прилежные!

Мы хорошо учимся!

У нас все получится!

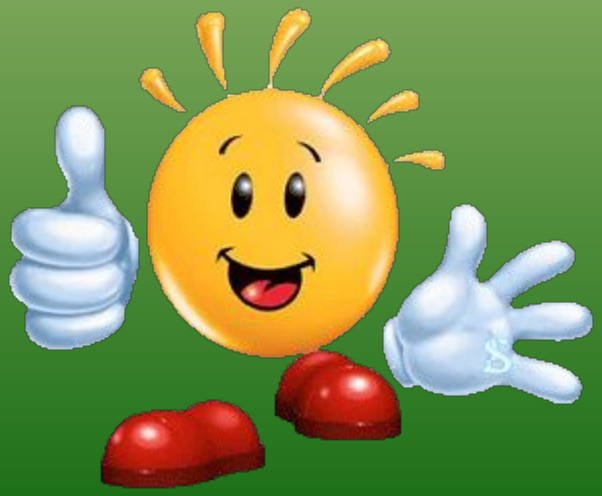

Математика

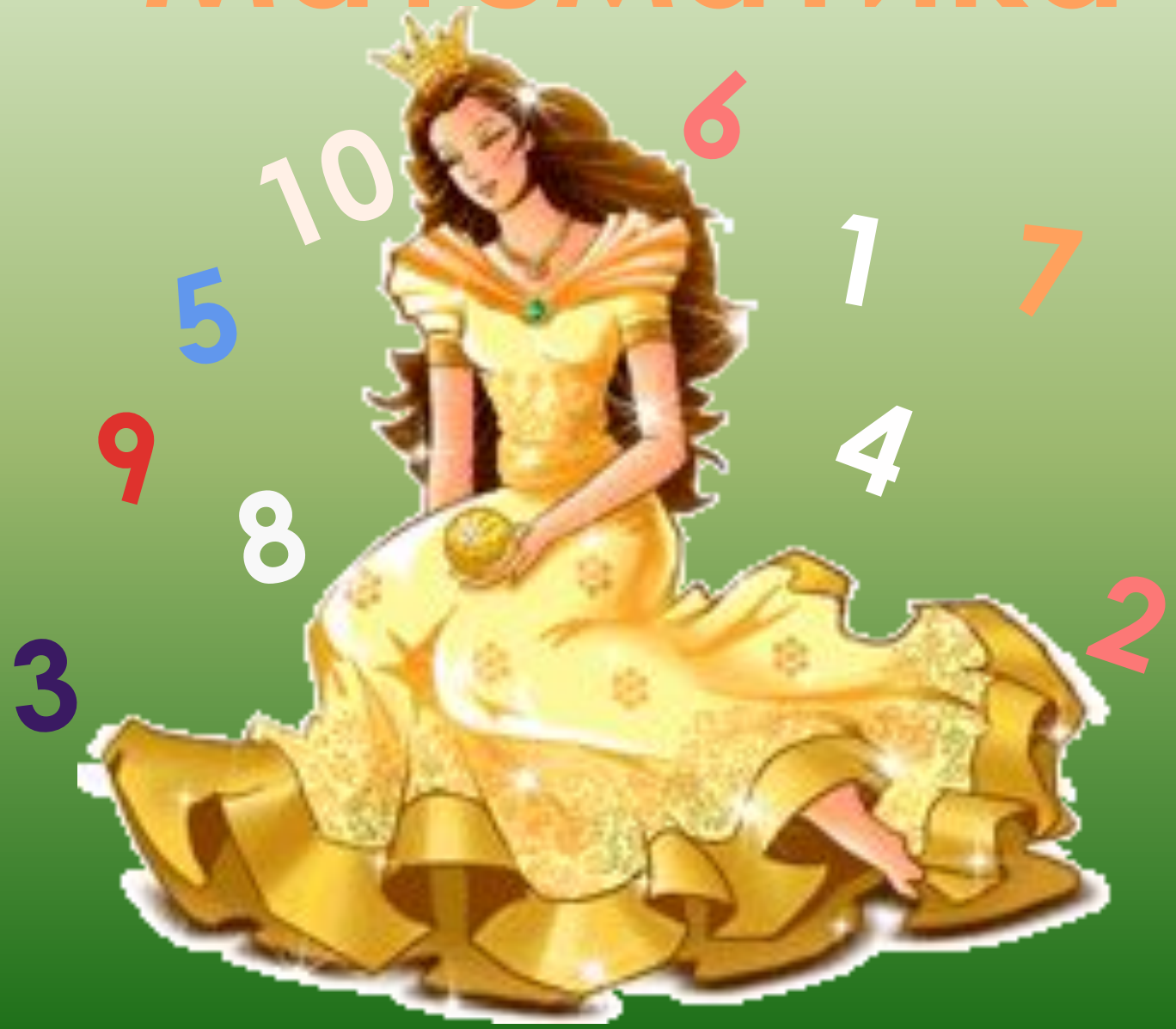

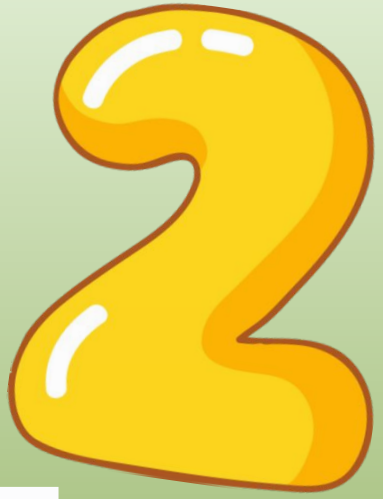

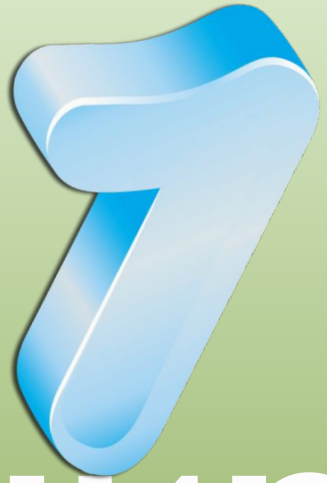

Блиц-турнир

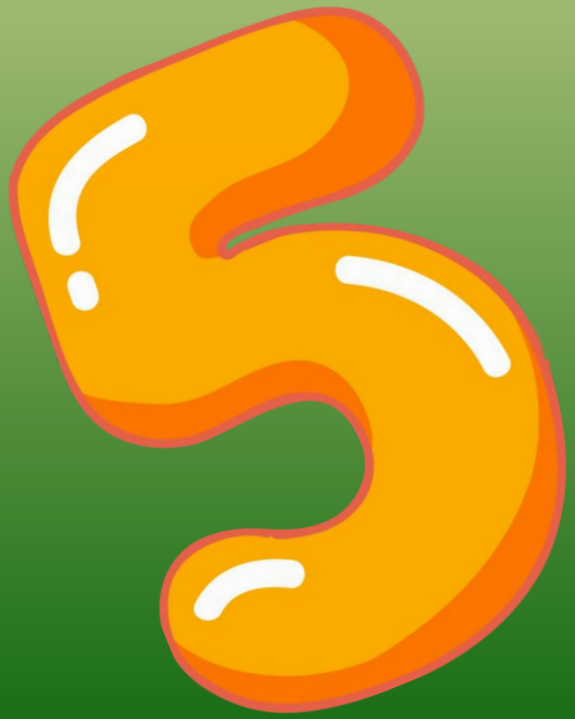

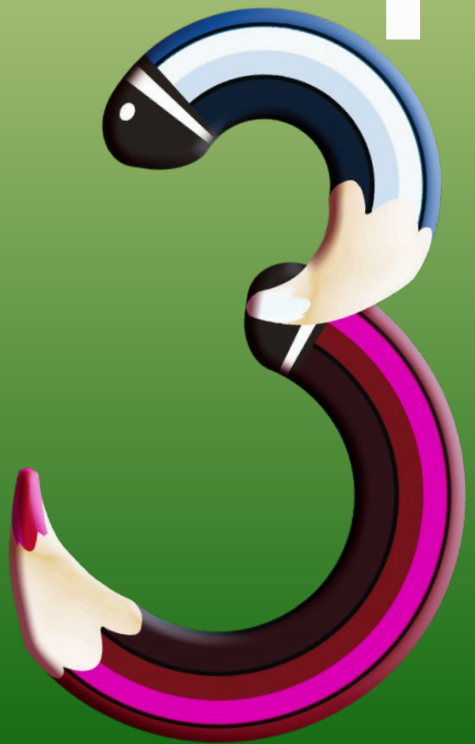

1) 11-5=**6(ф)**

2) 14-6=**8(тр)**

3) 12+17=**29(ф)**

4) 8+4=**12(п)**

5) 24+11=**35(см)**

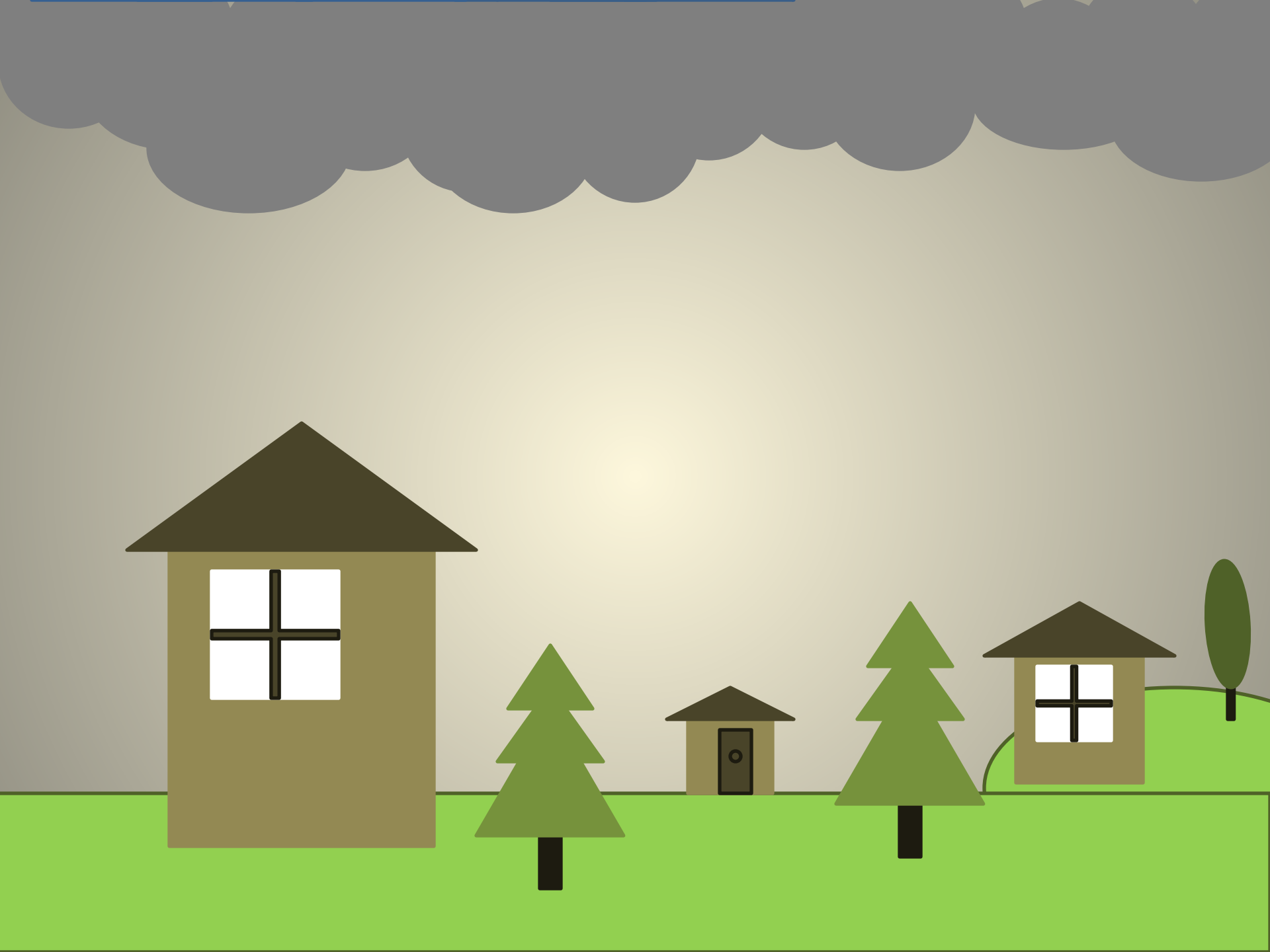

Проверка

15 13 7 9 29 5 11 6

ГЕОМЕТРИЯ

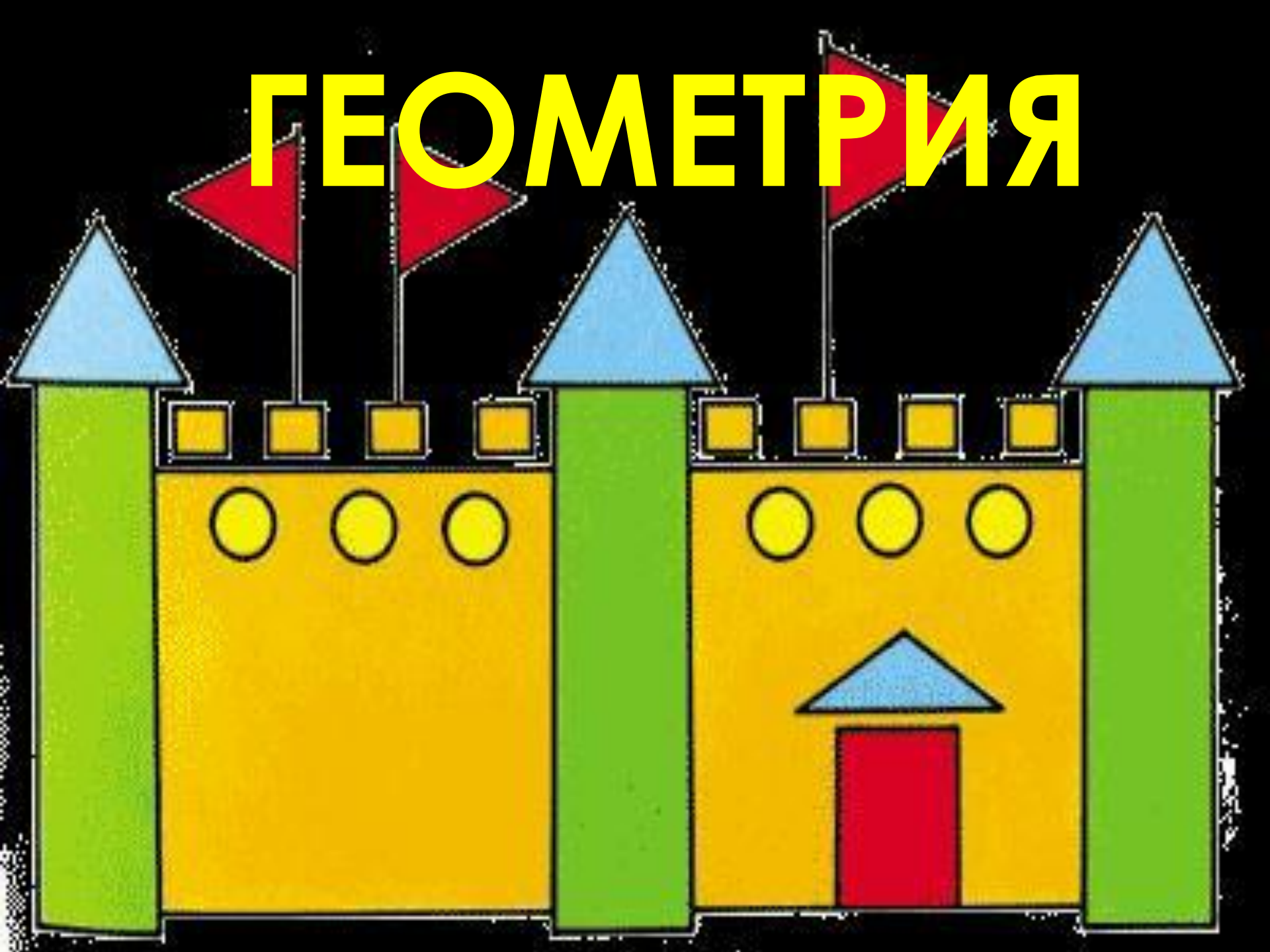

РАЗМИНКА ДЛЯ УМА

РАБОТА С СИГНАЛЬНЫМИ КАРТОЧКАМИ

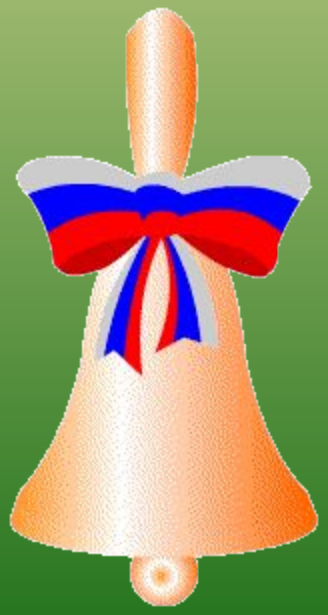

ФИЗ. ПАУЗА

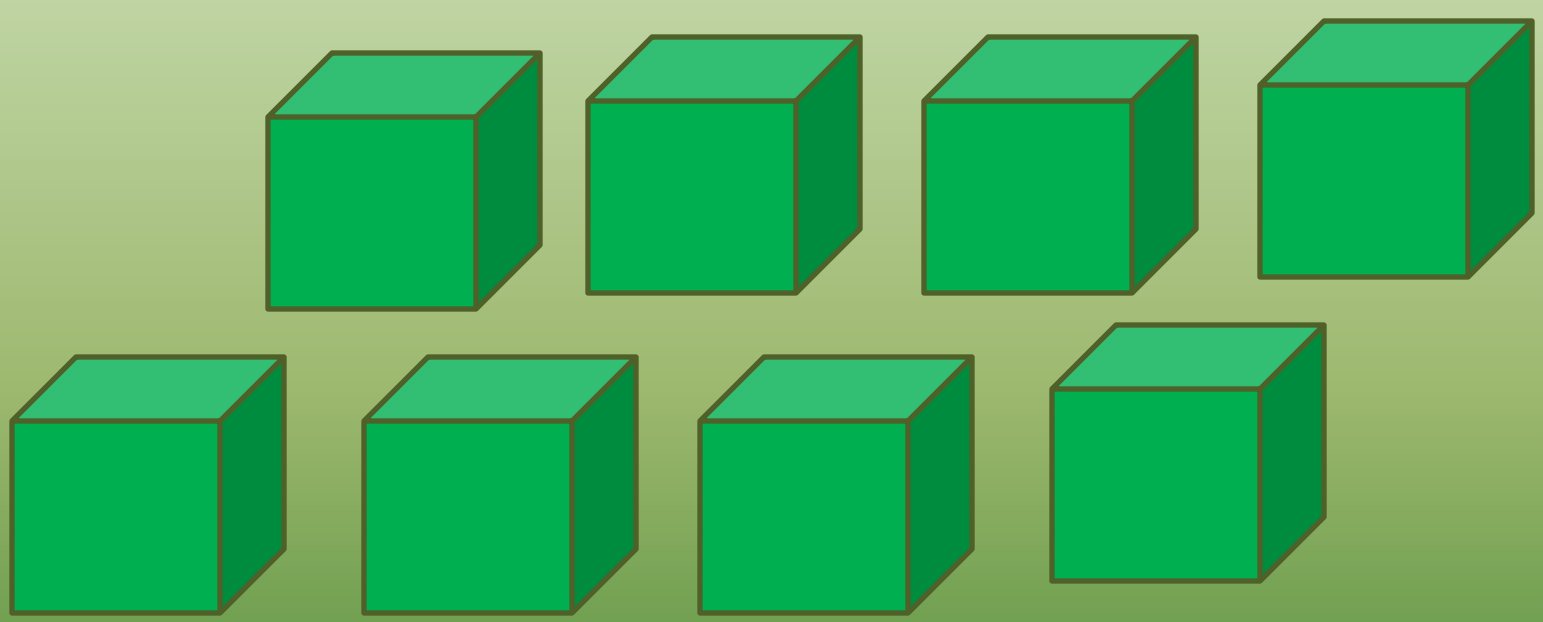

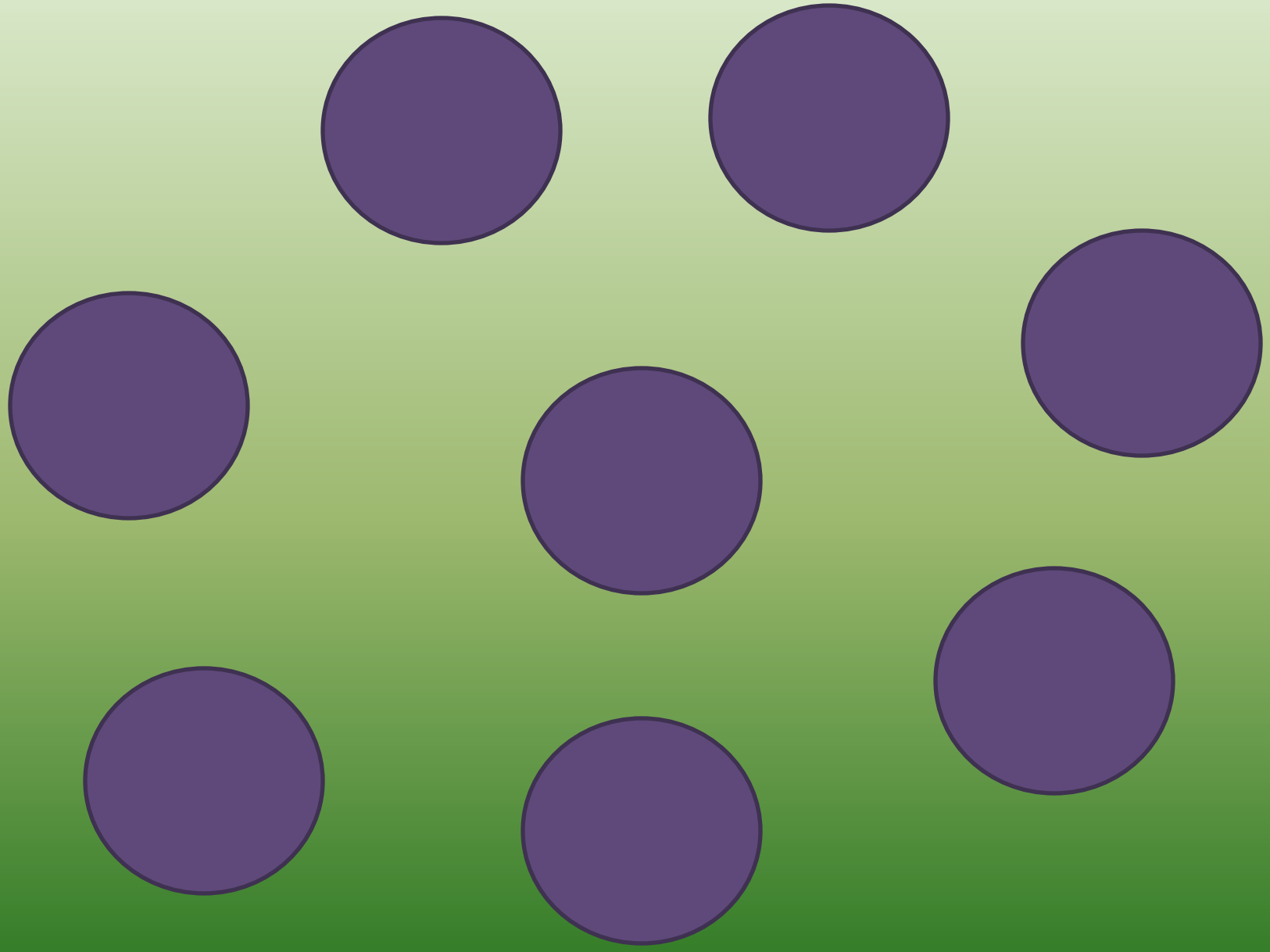

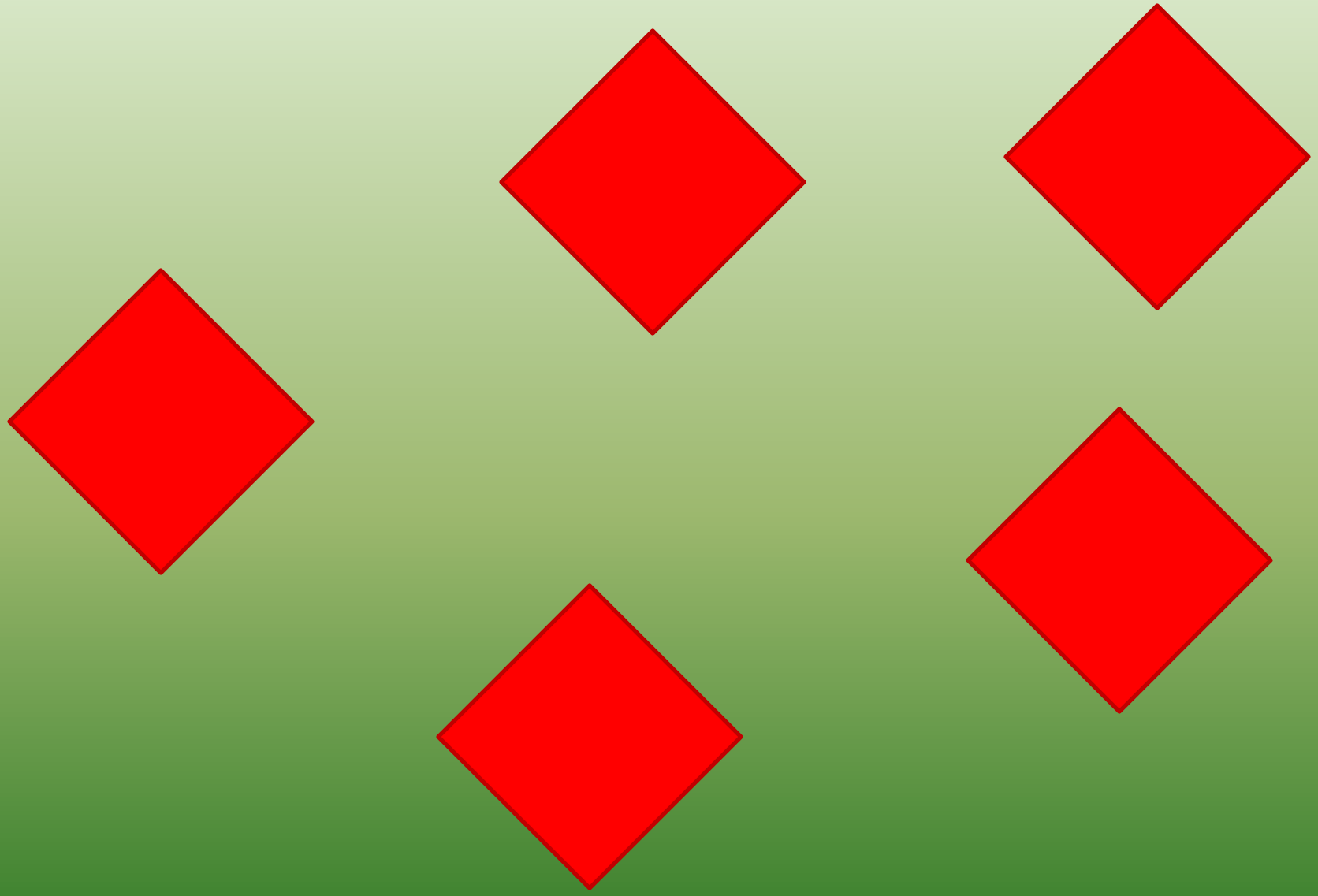

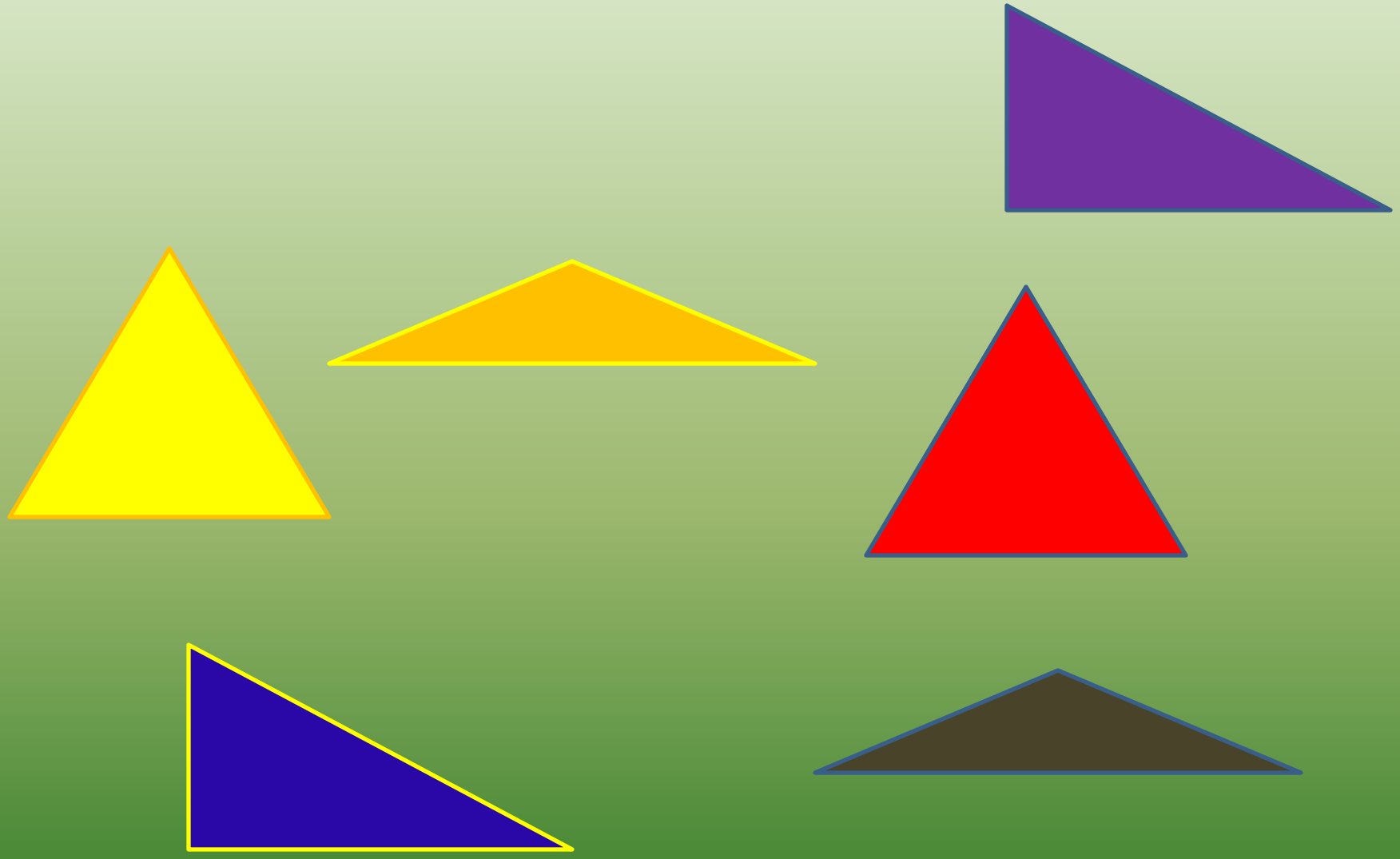

ЗАДАЧА

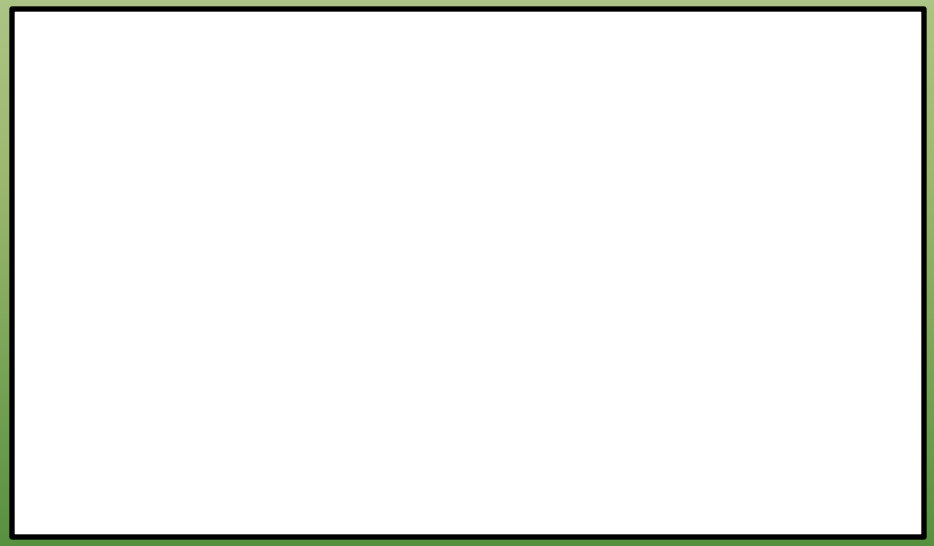

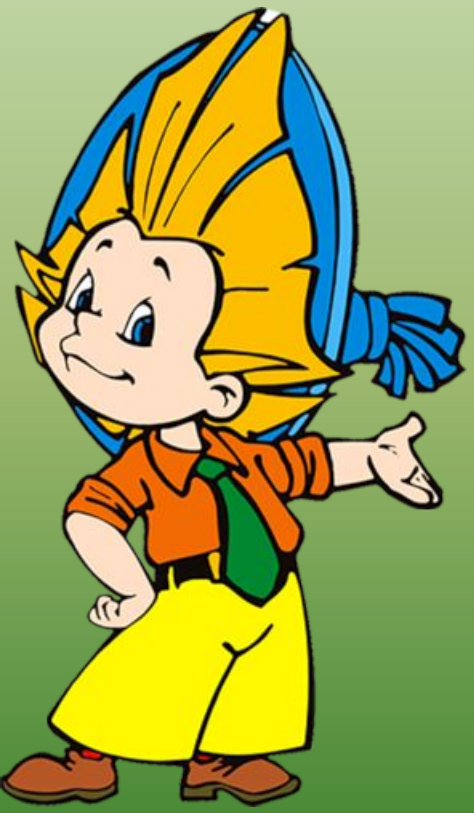

7 СМ

? НА 4 МЕНЬШЕ

ПОСТРОИТЬ И НАЙТИ ПЕРИМЕТР

РЕШЕНИЕ

1)7-4=3(СМ)
2)7+3=10(СМ)

ОТВЕТ:ПЕРИМЕТР РАВЕН 10 СМ

РЕШЕНИЕ

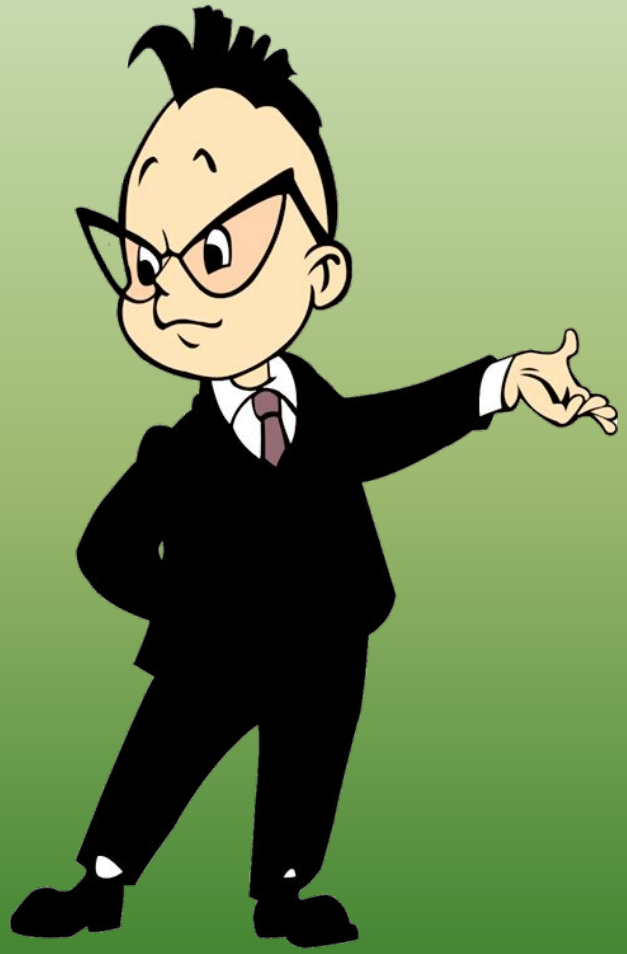

1)7-4=3(СМ)
2)7+3+7+3=20(СМ)

ОТВЕТ:ПЕРИМЕТР РАВЕН 20 СМ

МОЛОДЦЫ!

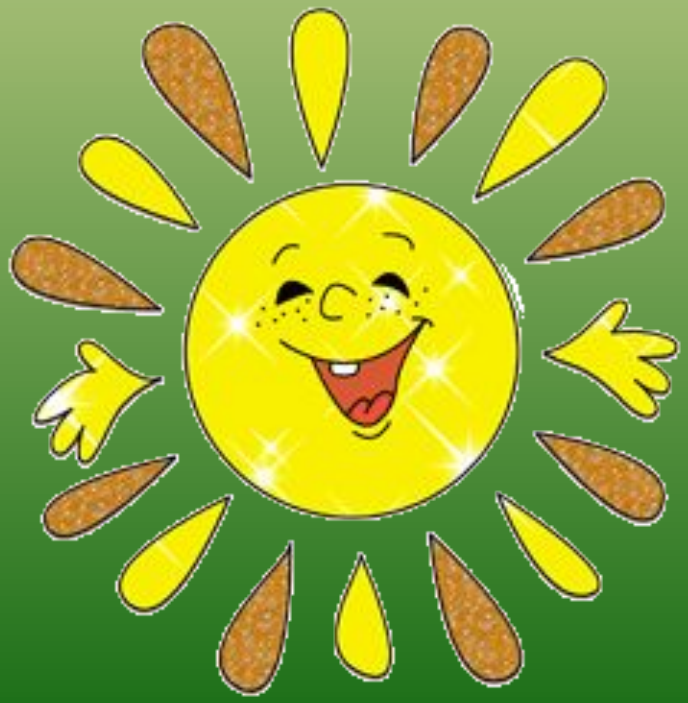