Через математические знания лежит широкая дорога к огромным, почти необозримым областям труда и открытий.

Маркушевич А.И.

Нахождение наибольшего и наименьшего значения функции (при решении задач прикладного характера).

Презентацию подготовила преподаватель 1 категории Керченского профессионального строительного лицея Селиванова Ирина Викторовна

$(x^2)' =$ 0

$(2x^3)' =$ 0

$(x^{10})' =$ 7

$(128)' =$ $6x^2$

$(10)' =$ $10x^9$

$\left(\frac{1}{3}x^3\right)' =$ $2x$

$(7x)' =$ $10x + 3$

x^2

$(5x^2 + 3x - 9)' =$

АЛГОРИТМ

- Найти точки экстремума функции, т. е. точки в которых производная равна нулю и меняет свой знак.
- Вычислить значение функции в этих точках и на концах отрезка, где определена функция.
- Выбрать из полученных значений оптимальное.
- Перевести задачу на язык математики, т. е. выразить искомую величину через функцию от некоторой переменной и найти область её определения.

Выполните задание:

1. Найти промежутки возрастания и убывания функции.
2. Найти экстремумы функции.
3. Найти наибольшее и наименьшее значение функции на отрезке [-1;2]

$$Y = \frac{N}{3} \cdot x^3 - 2 \cdot N \cdot x^2 + 3 \cdot N$$

$$Y = N \cdot x^2 - 2 \cdot N \cdot x + 8$$

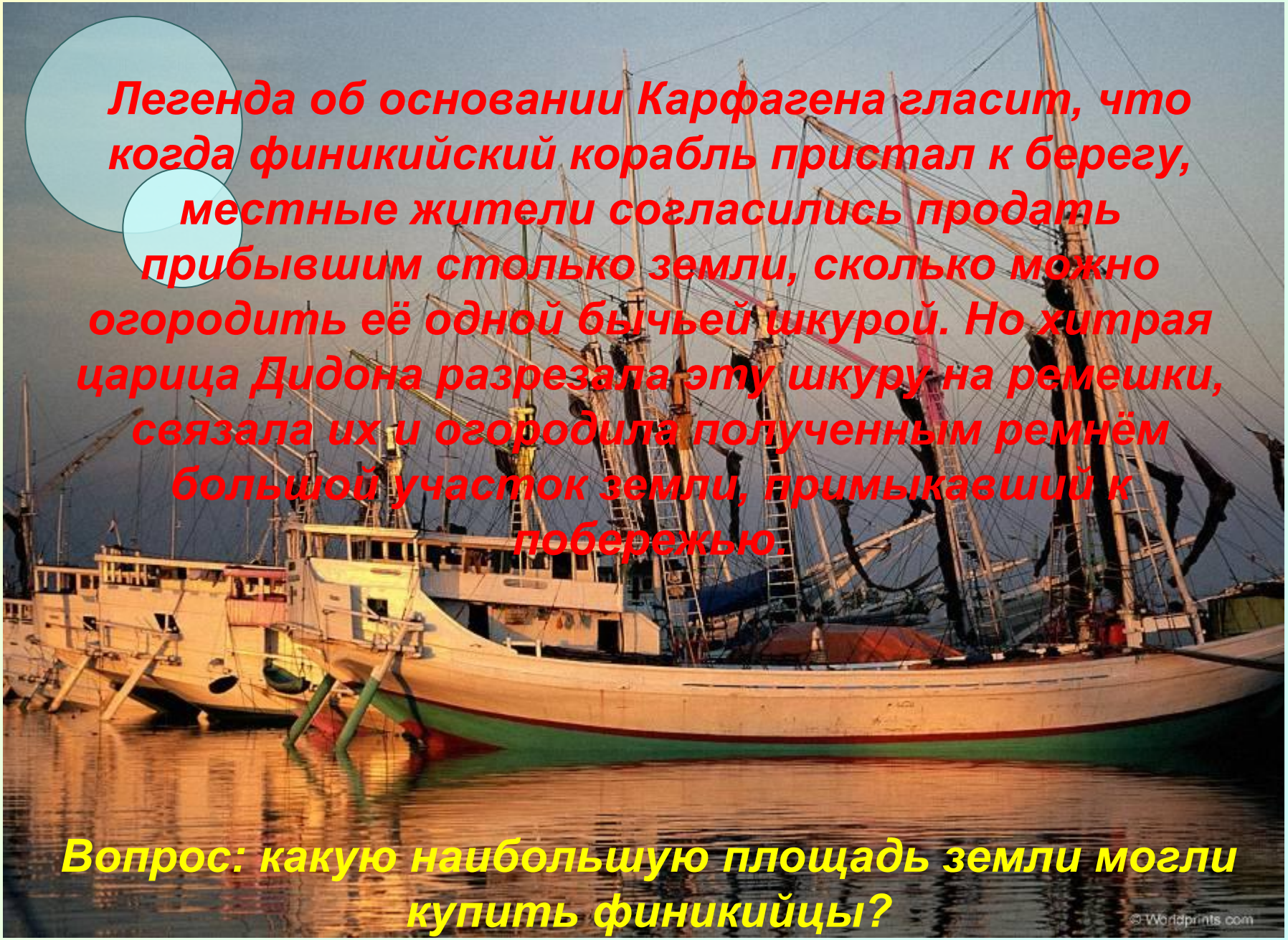
Легенда об основании Карфагена гласит, что когда финикийский корабль пристал к берегу, местные жители согласились продать прибывшим столько земли, сколько можно огородить её одной бычьей шкурой. Но хитрая царица Дидона разрезала эту шкуру на ремешки, связала их и огородила полученным ремнём большой участок земли, примыкавший к побережью.
Вопрос: какую наибольшую площадь земли могли купить финикийцы?
©Worldprints.com

Переведём задачу на язык математики.

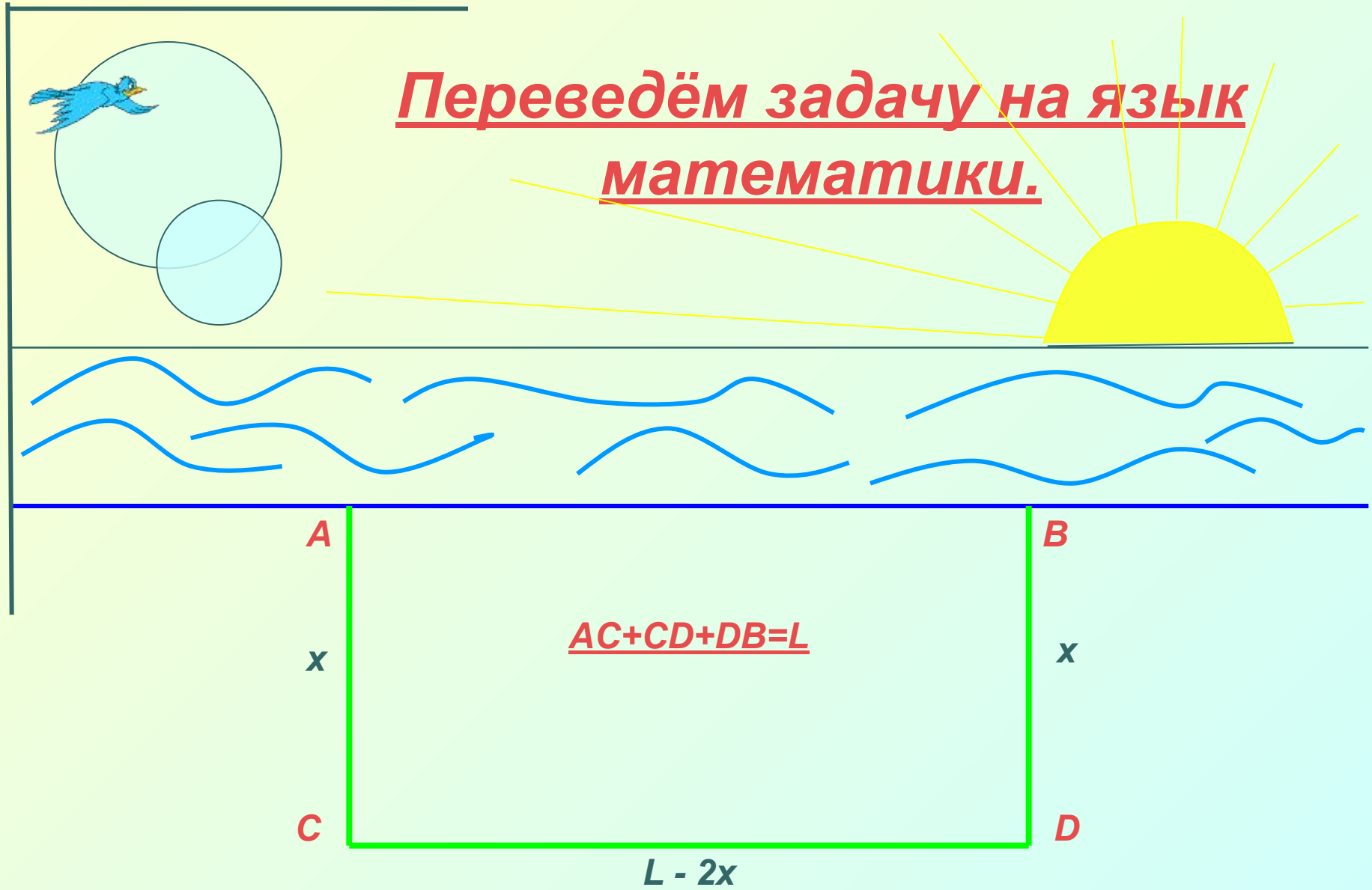

$$S = x(L-2x)$$

$$Y = x(L-2x) \rightarrow max$$

$$Y = Lx - 2x^2$$

1. $Y' = L - 4x$

2. $Y' = 0$; $L = 4x$

$x = 0,25L$

3.

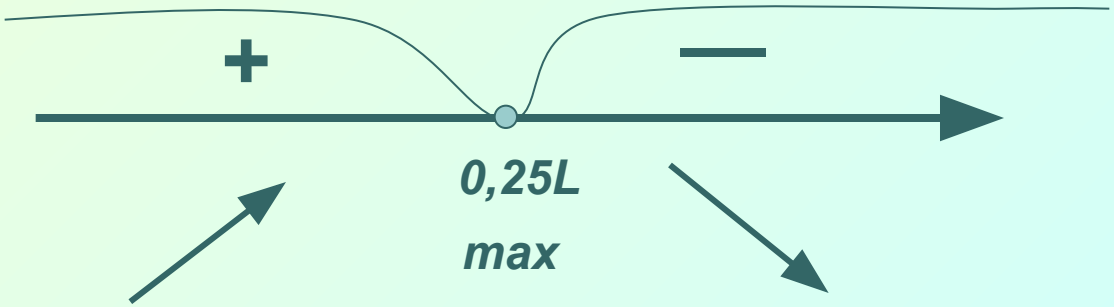

4. $AC = 0,25L$; $DC = 0,5L$

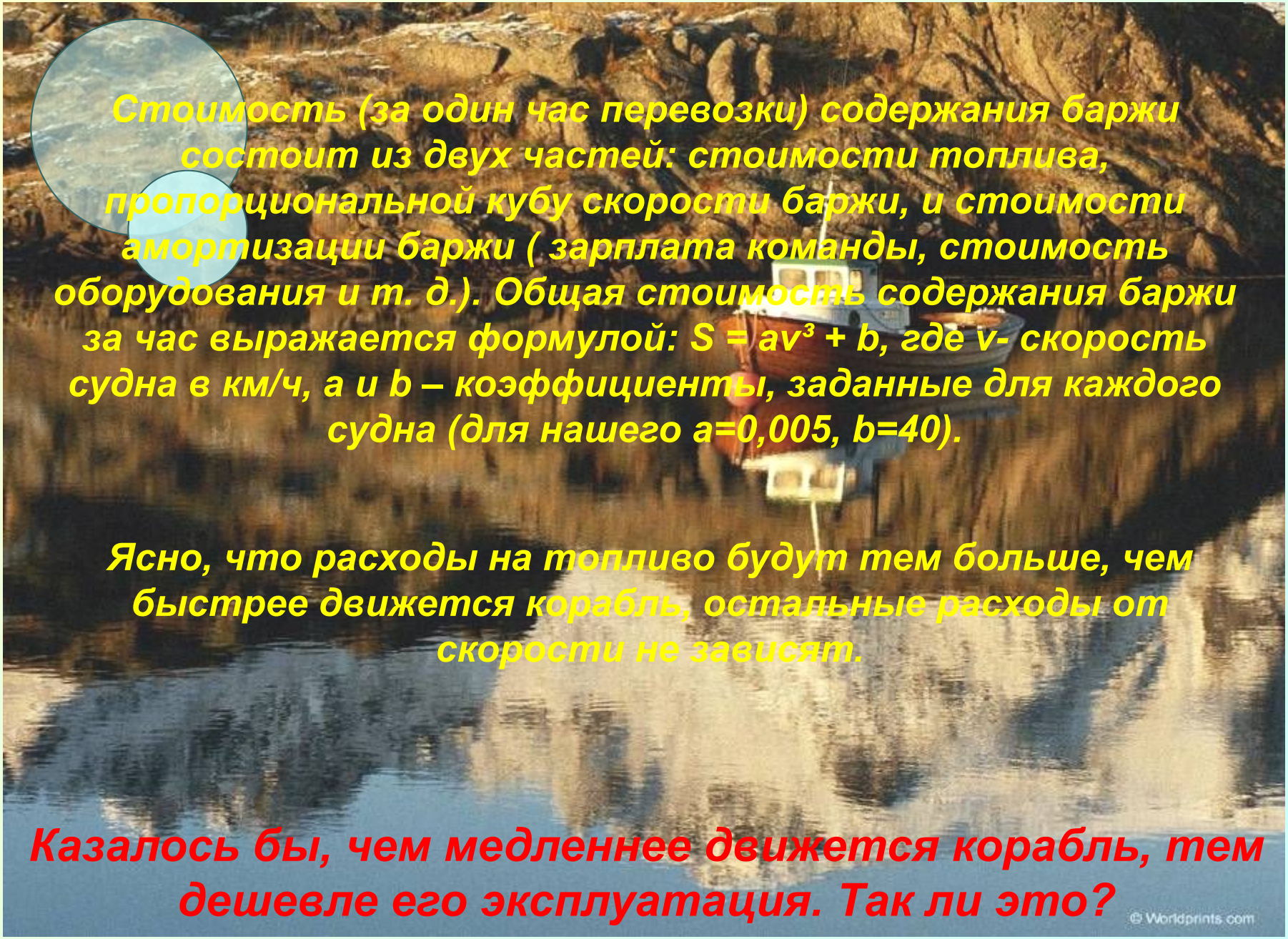

Данный прямоугольник является половиной квадрата, длинной стороной примыкающей к берегу моря.

Стоимость (за один час перевозки) содержания баржи состоит из двух частей: стоимости топлива, пропорциональной кубу скорости баржи, и стоимости амортизации баржи (зарплата команды, стоимость оборудования и т. д.). Общая стоимость содержания баржи за час выражается формулой: $S = av^3 + b$, где v- скорость судна в км/ч, a и b – коэффициенты, заданные для каждого судна (для нашего a=0,005, b=40).

Ясно, что расходы на топливо будут тем больше, чем быстрее движется корабль, остальные расходы от скорости не зависят.

Казалось бы, чем медленнее движется корабль, тем дешевле его эксплуатация. Так ли это?

© Worldprints.com

$$S/v = 0{,}005v^2 + 40/v \rightarrow min$$

1. $Y' = 0{,}005 \cdot 2v - 40/v^2$

2. $Y' = 0$; $0{,}01v - 40/v^2 = 0$

$0{,}01v = 40/v^2$

$0{,}01v^3 = 40$

$v^3 = 4000$

$v \approx 16$ км/ч

Оптимальная скорость катера для минимальных затрат равна 16 км/ч

3.

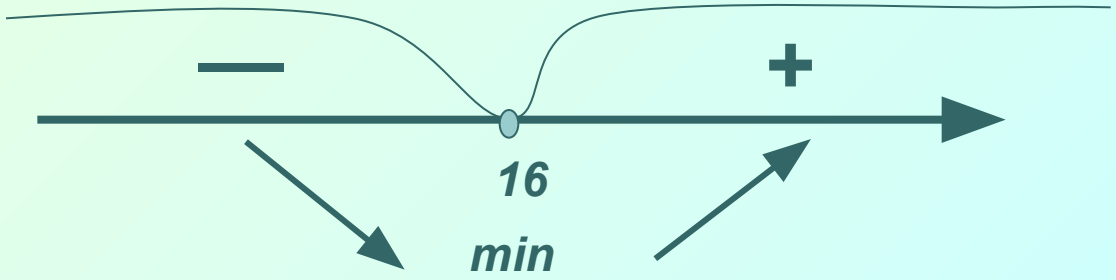

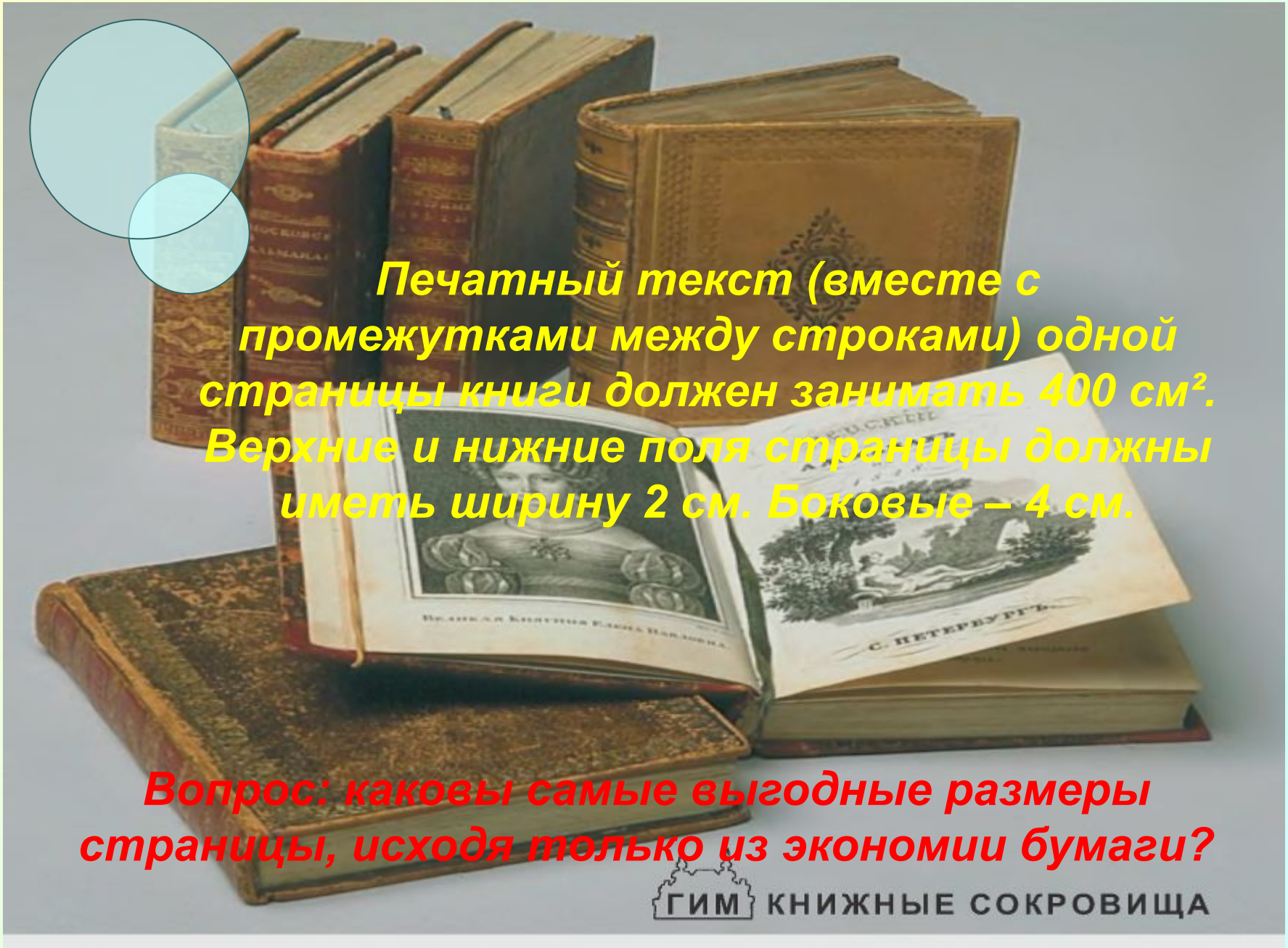

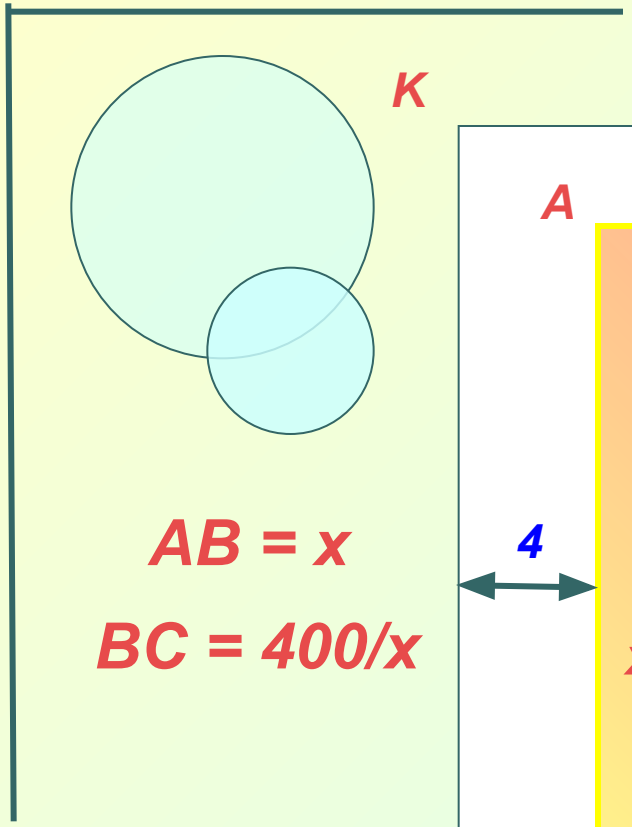

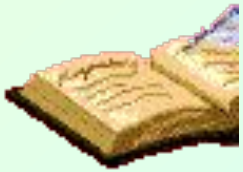

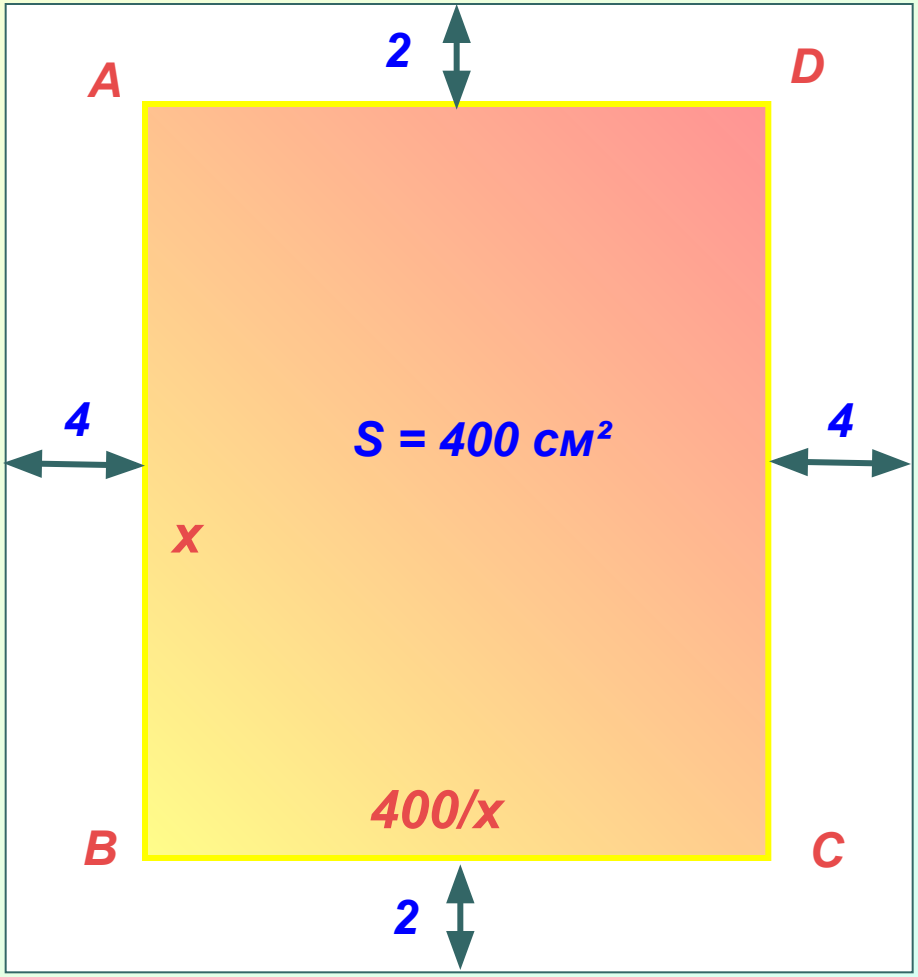

Печатный текст (вместе с промежутками между строками) одной страницы книги должен занимать 400 см². Верхние и нижние поля страницы должны иметь ширину 2 см. Боковые – 4 см.

Вопрос: каковы самые выгодные размеры страницы, исходя только из экономии бумаги?

$AB = x$

$BC = 400/x$

$KN = x + 4$

$KL = 400/x + 8$

$$S = (x + 4)\cdot(400/x + 8) =$$

$$= 1600/x + 8x + 432$$

$$S = 1600/x + 8x + 432 \to min$$

1. $S' = -1600/x^2 + 8$

2. $S' = 0;$ $\quad -1600/x^2 + 8 = 0$

$$1600/x^2 = 8$$

$$x^2 = 1600/8$$

$$x \approx 14$$

3.

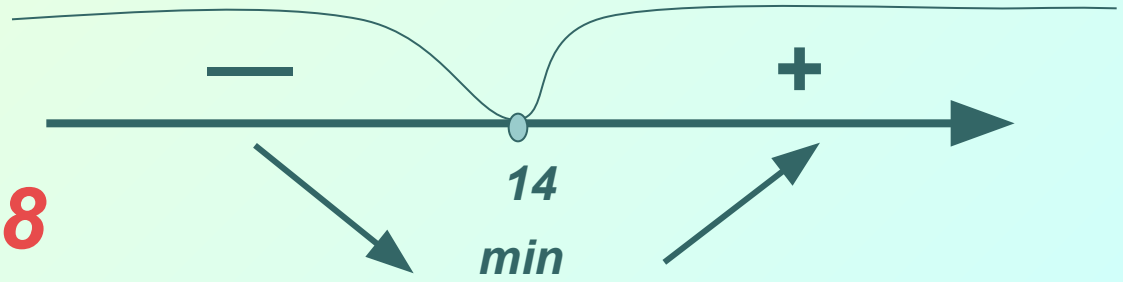

4. $KN = x + 4 = 18$

$$KL = 400/x + 8 \approx 36,5$$

Оптимальные размеры страницы

18x36,5 см.

Вывод:

Производная функции успешно применяется при решении оптимальных задач в различных сферах деятельности человека.

Д/з решить задачу: Рекламный щит имеет форму прямоугольника $S = 9$ м². Изготовьте щит в виде прямоугольника с наименьшим периметром. Определите его стоимость, если суммарная цена материалов и работ по изготовлению за 1 м² составляет 200 грн + 25 грн за погонный метр длины щита.

Все молодцы!

Спасибо за урок!

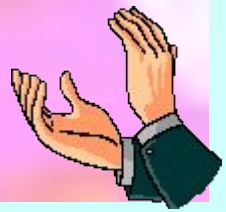