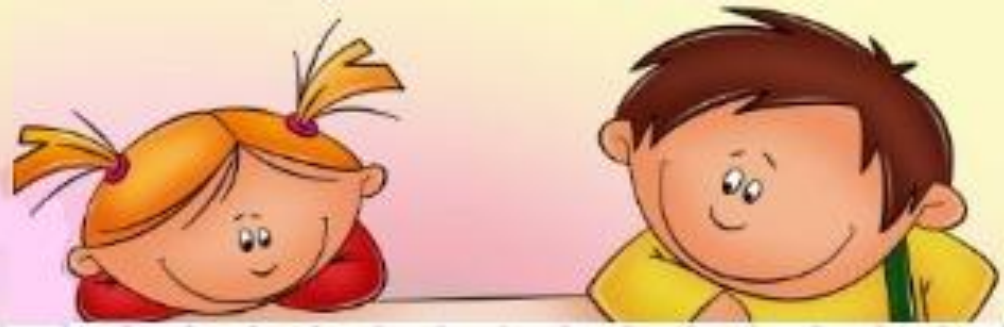

Накопительная отметка – способ рефлексии деятельности на уроке для обучающихся

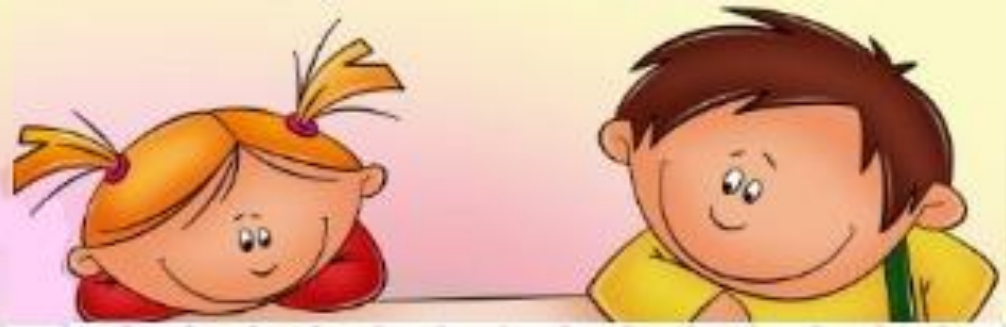

Урок математики во 2 классе
Тема:
«Периметр многоугольника»
(УМК «Перспектива»)

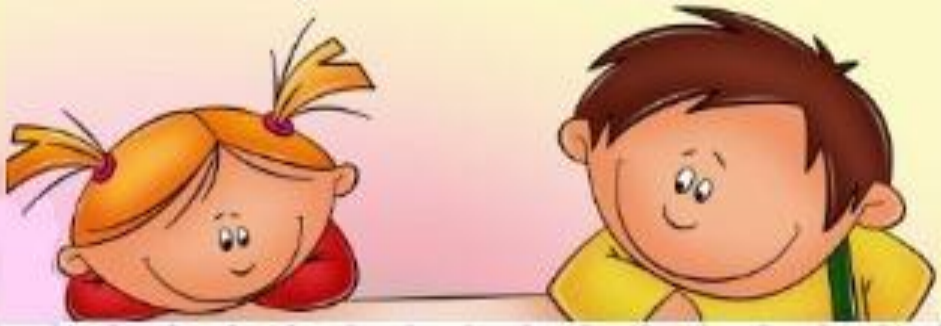

Актуализация знаний

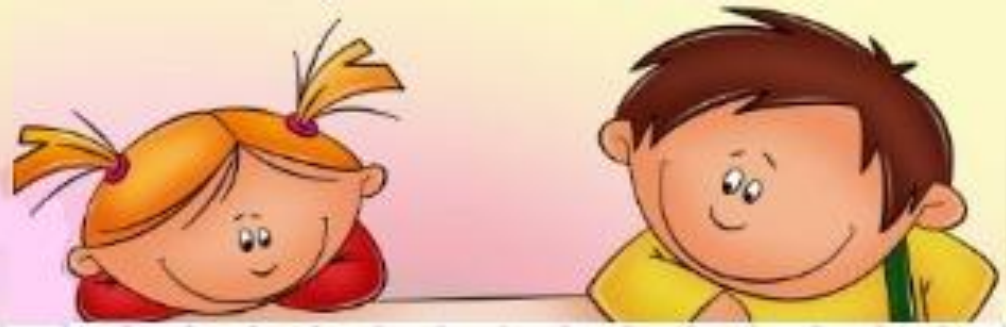

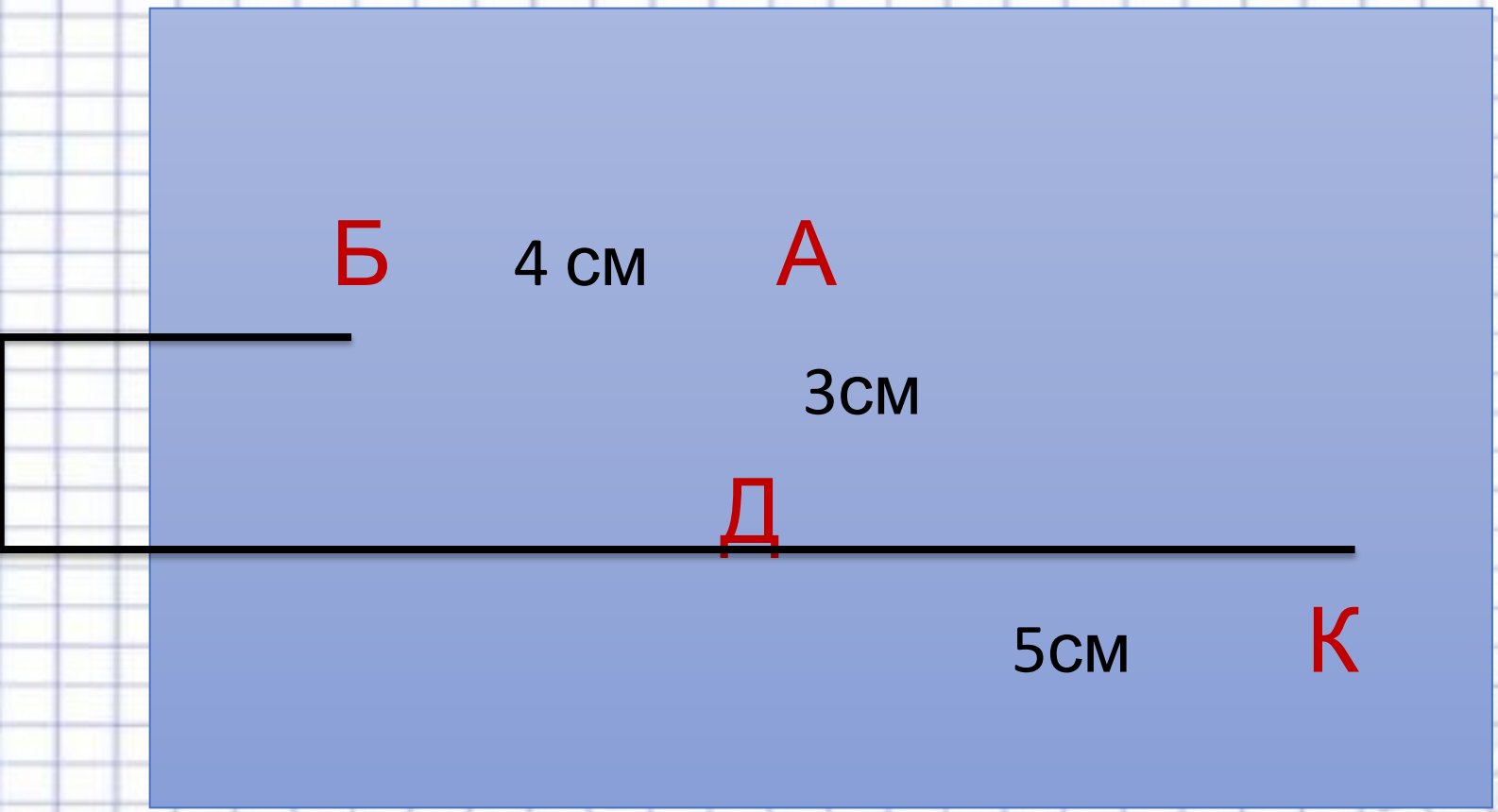

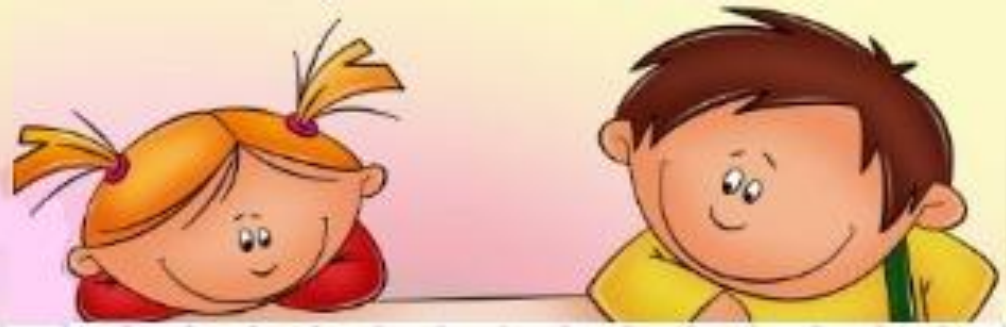

Б
4 см
А
3см
Д
5см
К

Проверьте соседа по парте

ВАДК = 12 см

Оцените деятельность своего соседа

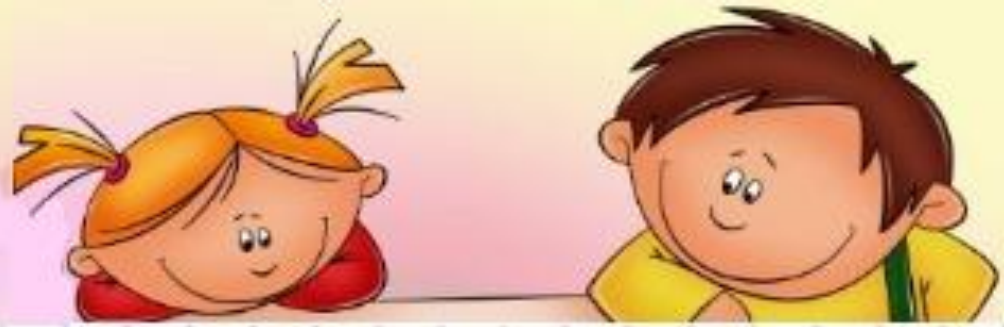

Запишите номер «лишней» фигуры

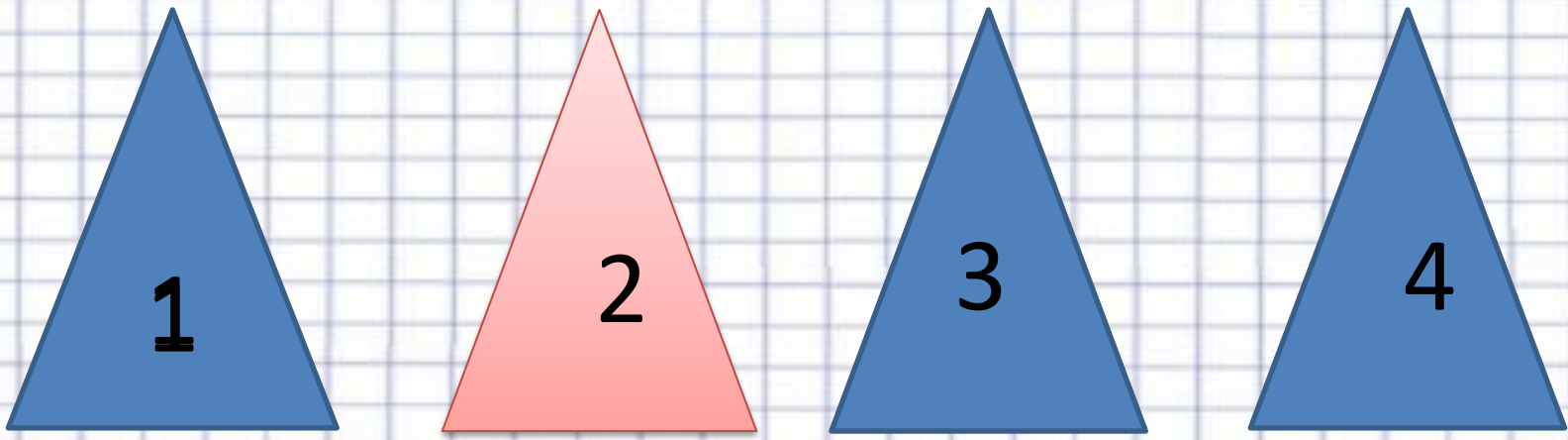

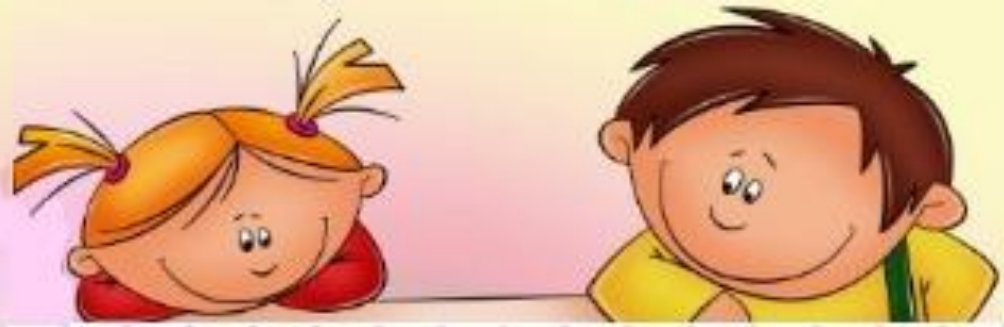

Запишите номер «лишней» фигуры

1

2

3

4

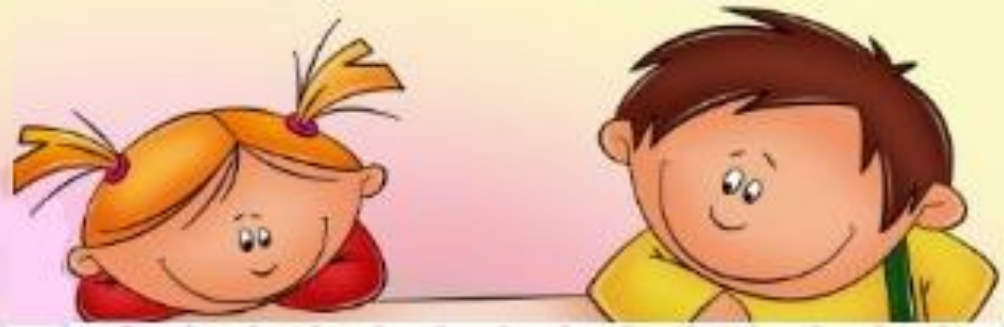

Запишите номер «лишней» фигуры

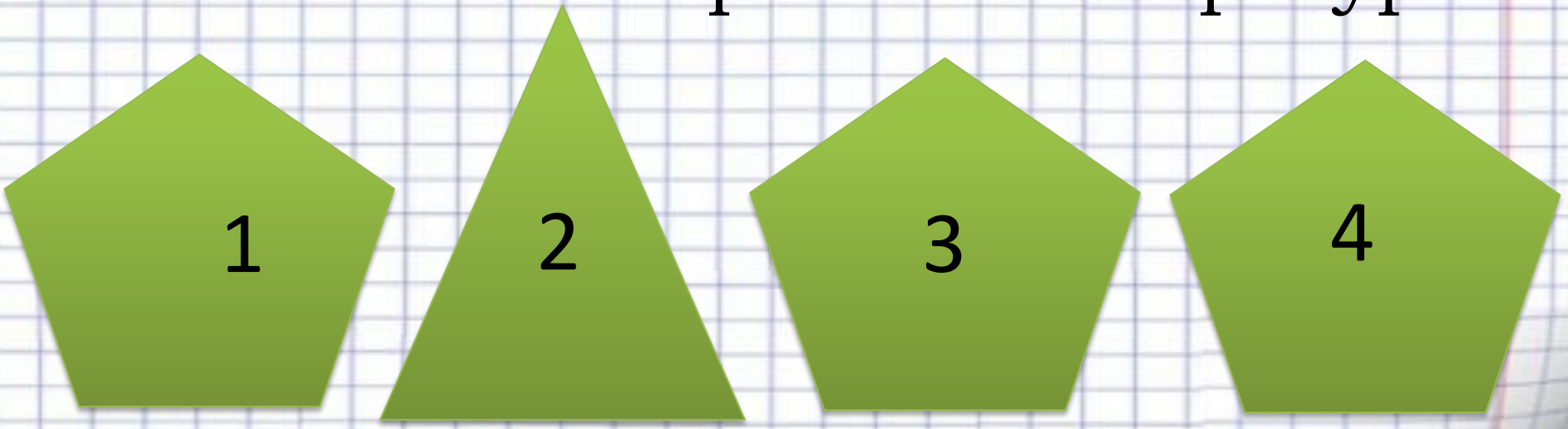

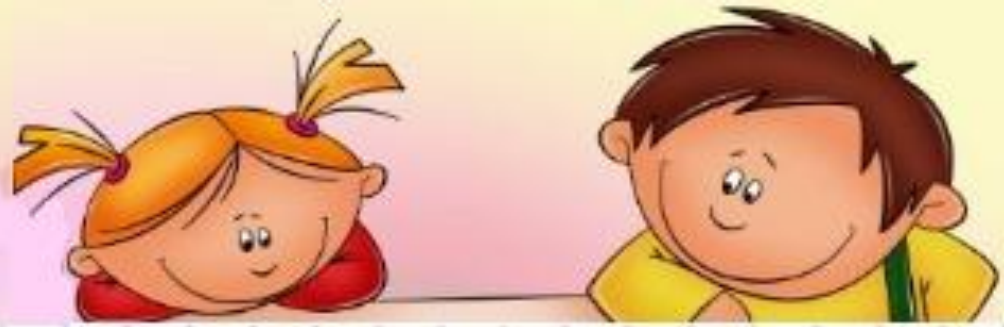

Проверьте себя

2, 3, 2

Оцените свою деятельность

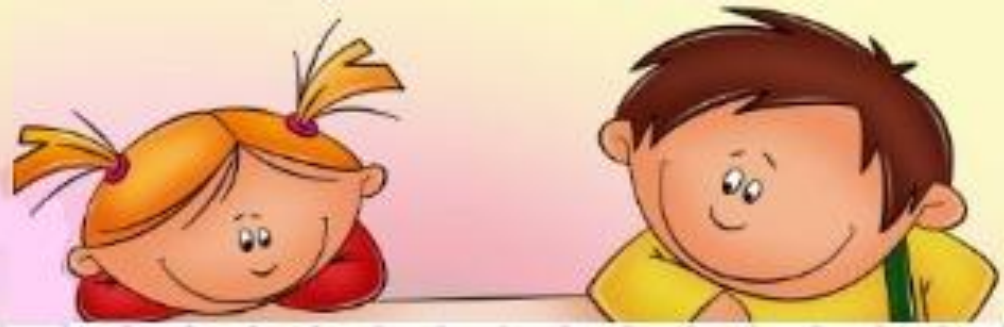

Выполни задание самостоятельно

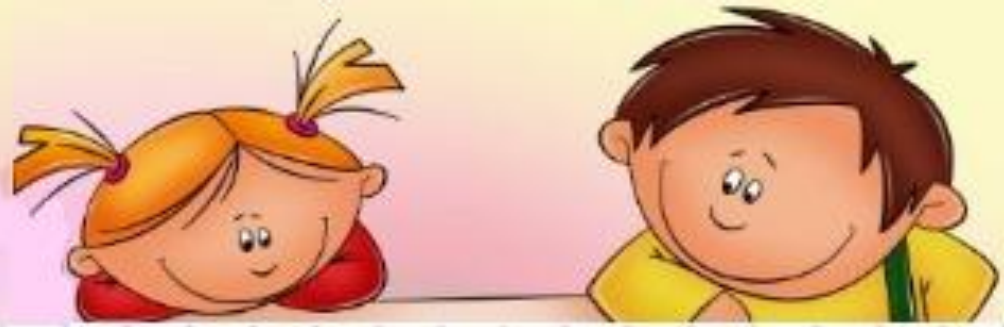

Найди периметр многоугольника со сторонами: СН=6см, НВ=4см, ВД=6см, ДС=4см.

Проверьте себя

Р=6см+4см+6см+4см=20см.

Оцените свою деятельность

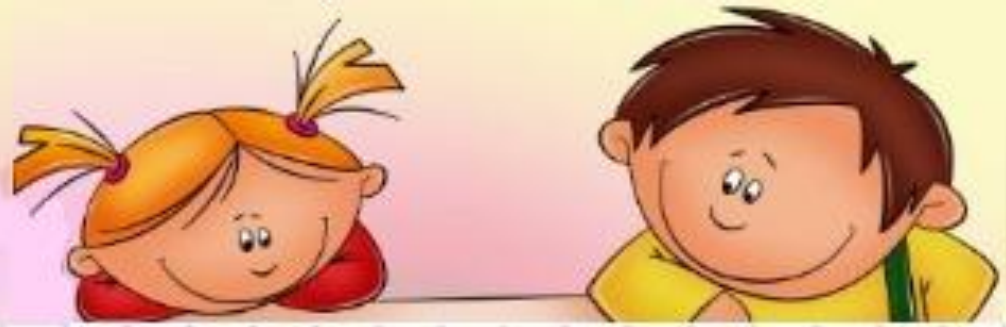

	Задание 1	Задание 2
Выполнили верно		
Допустили ошибки		
Не выполнили		

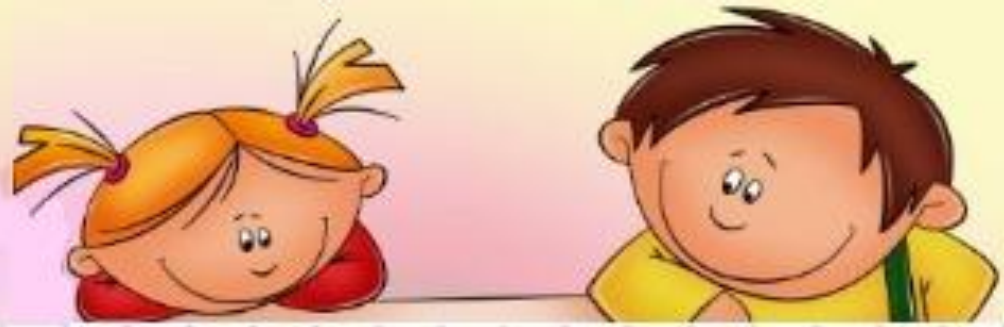

Выполни задание самостоятельно

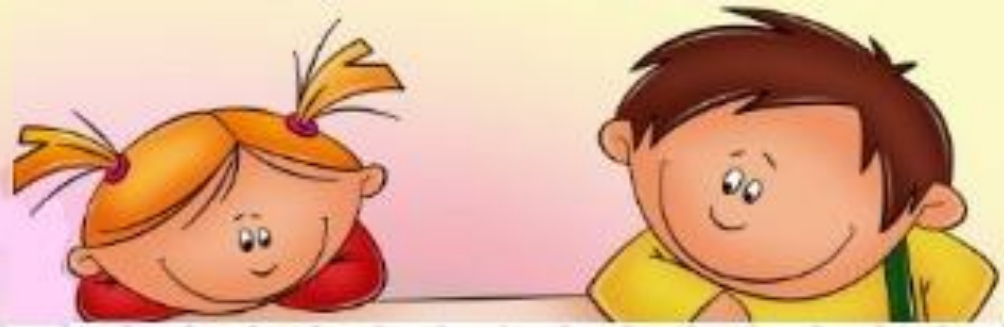

Найди периметр многоугольника со сторонами: АД=2см, ДК-3см, КМ=5см, МС=4см, СА=3см.

Проверьте своего соседа

Р=2см+3см+5см+4см+3см=17см.

Оцените деятельность своего соседа

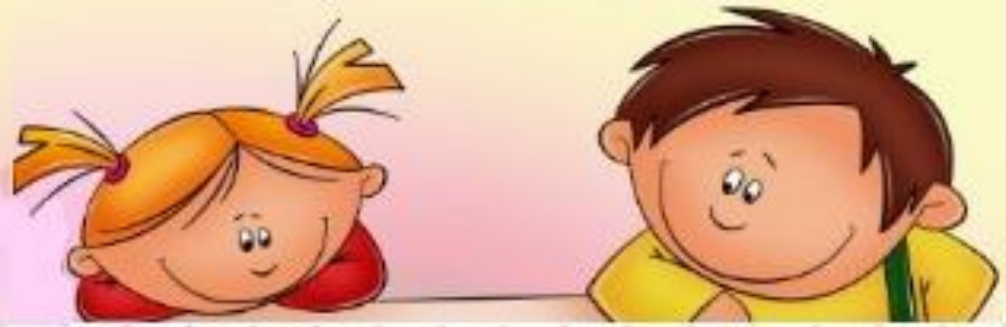

	Задание 1	Задание 2
Выполнили верно		
Допустили ошибки		
Не выполнили		

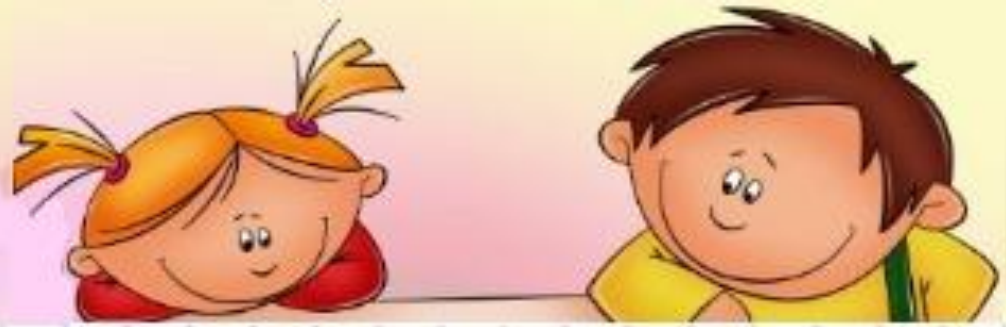

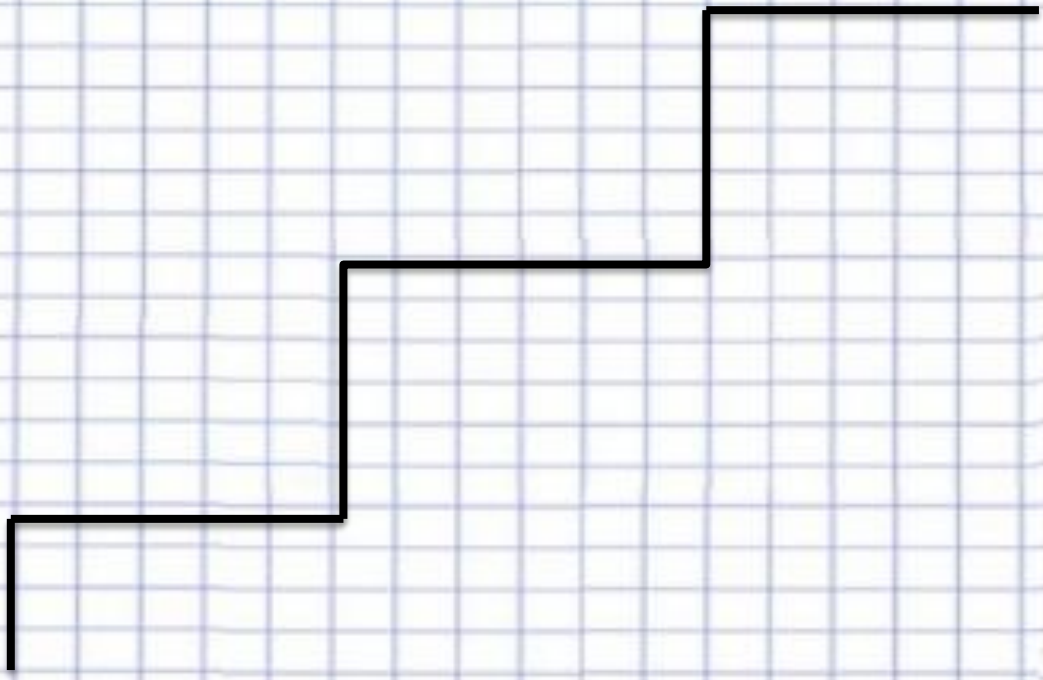

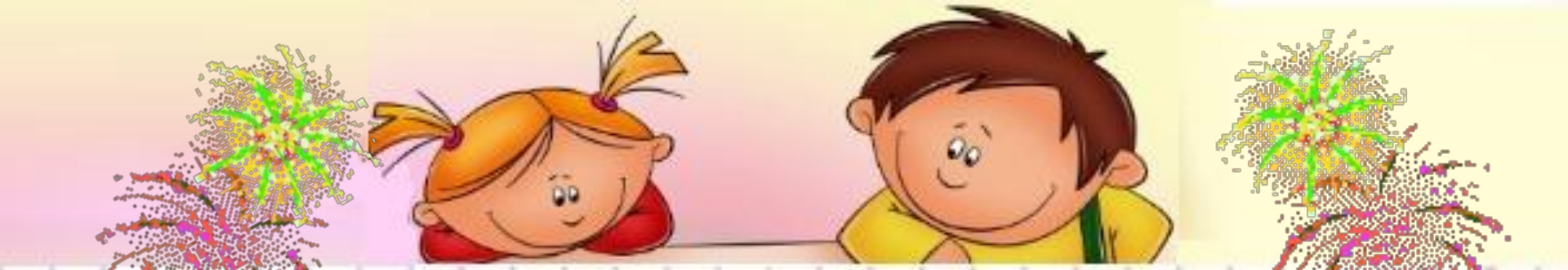

СПАСИБО!

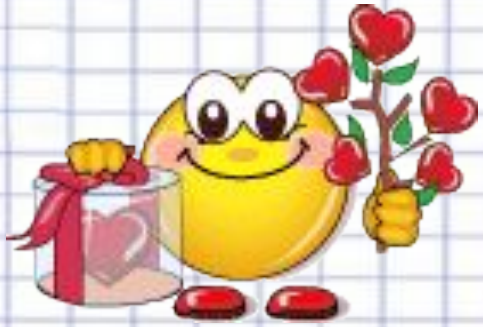